Изображение на координатной плоскости множества решений уравнений и неравенств с двумя переменными и их систем

$y = kx+b$ - прямая

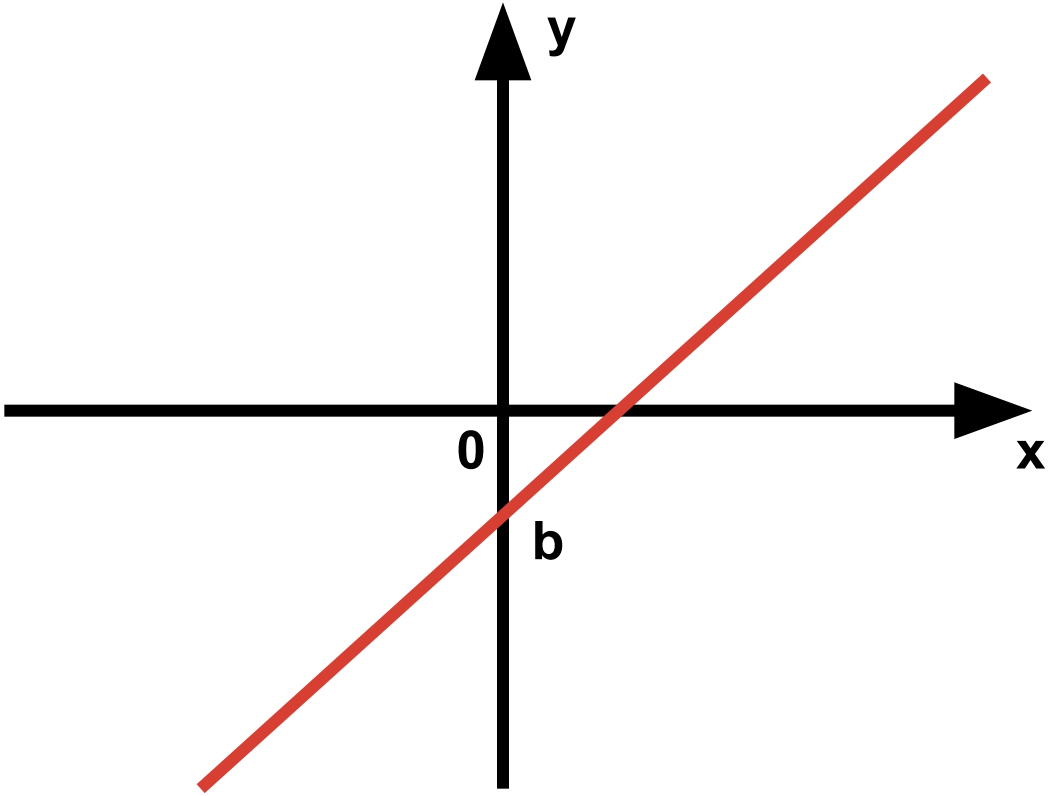

$y = ax^2 + bx + c$ - парабола

$a > 0$

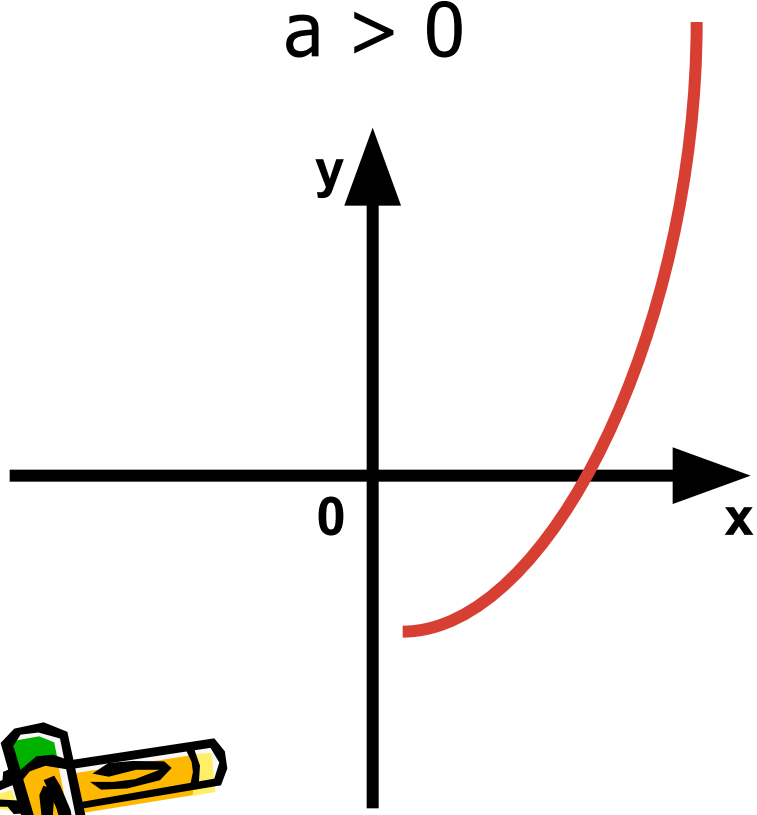

$a < 0$

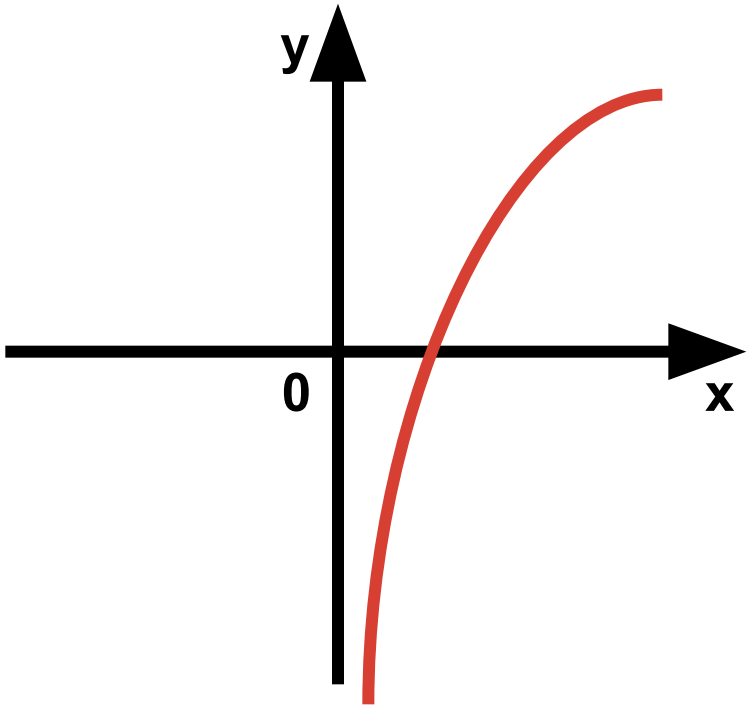

$$y=\frac{k}{x}$$ - гипербола

k>0

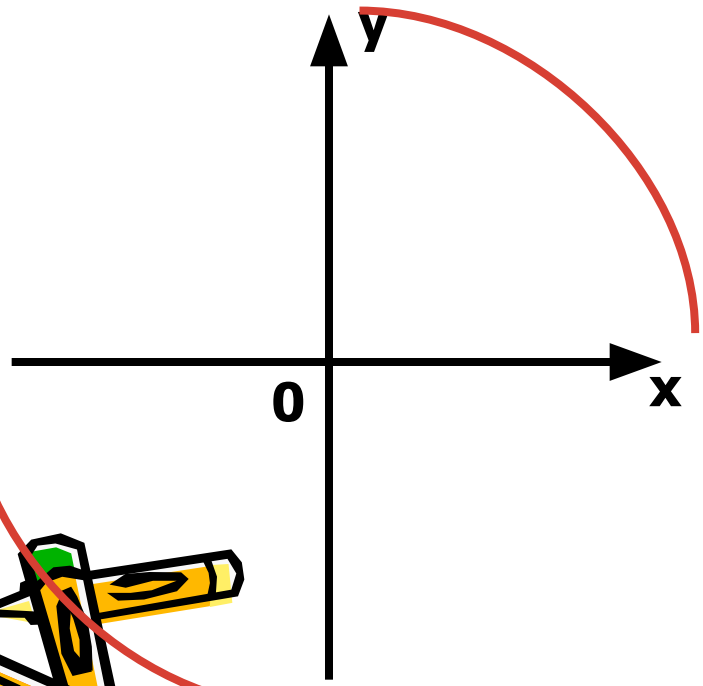

k<0

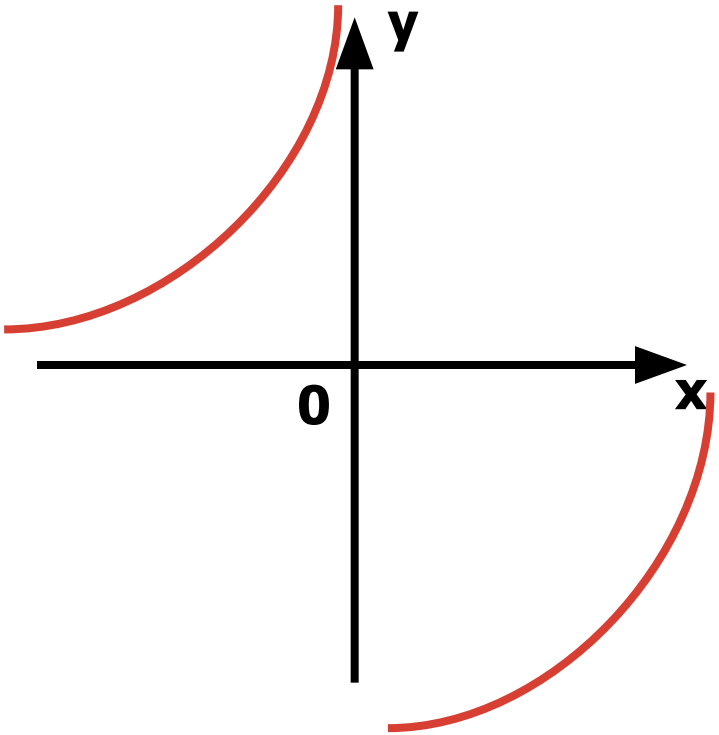

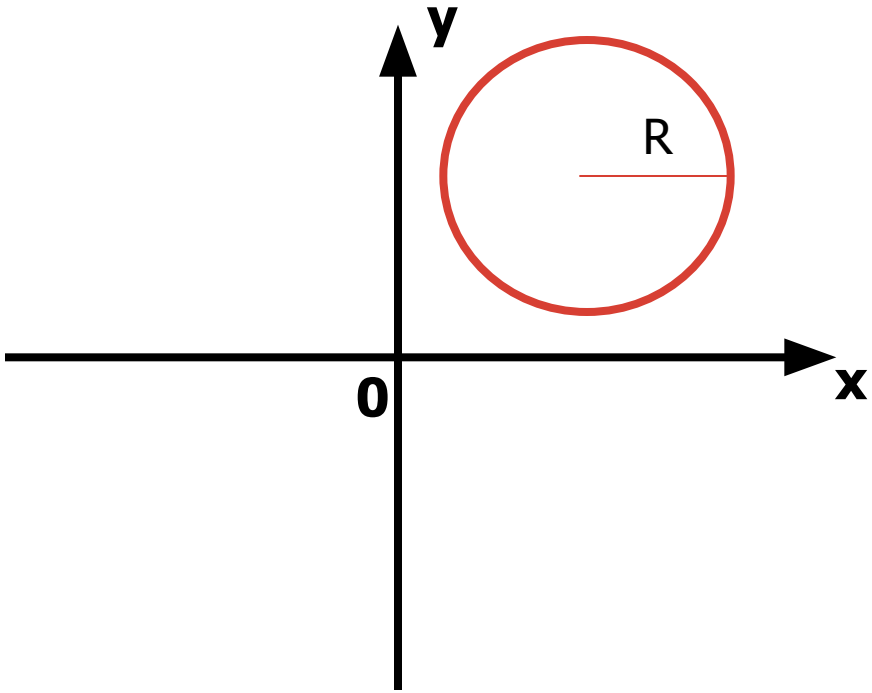

$$(x-a)^2+(y-b)^2=R^2$$

- окружность

R – радиус

(a,b) – координаты центра

Графиком уравнения с двумя переменными

называется множество всех точек координатной плоскости, координаты которых служат решениями данного уравнения.

Решением линейного неравенства с двумя переменными

называется любая упорядоченная пара (x; y), которая обращает заданное неравенство с переменными в верное числовое неравенство.

$y>f(x)$

$y<f(x)$

$$y \geq f(x)$$

$$y \leq f(x)$$

Алгоритм решения системы уравнений графическим способом:

1). Построить в одной системе координат графики уравнений системы.

2). Найти приближённые значения координат точек пересечения графиков.

3). Если возможно, с помощью проверки уточнить решения системы.

$$\begin{cases} y > f(x), \\ y \leq g(x). \end{cases}$$

Решите уравнение: $y = \frac{2}{3}x + 4$

Решите уравнение: $y = -\frac{4}{5}x + 2$

Решите графически систему уравнений: $\begin{cases} x + y = 4, \\ x - y = 2. \end{cases}$

Ответ:(3; 1).

Изобразите на координатной плоскости множество решений неравенств:

а)

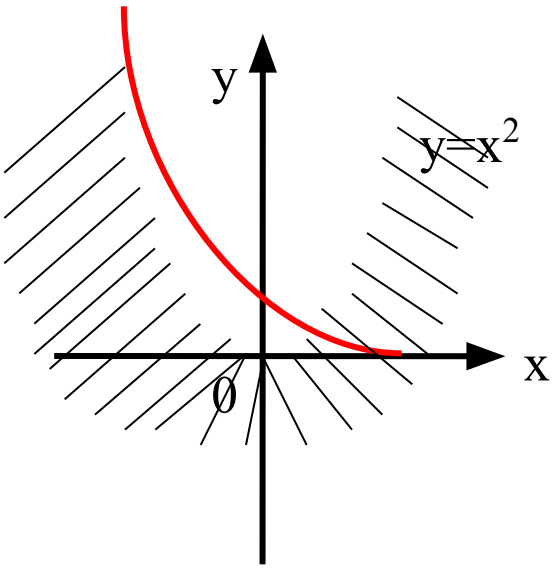

$y<x^2$;

б)

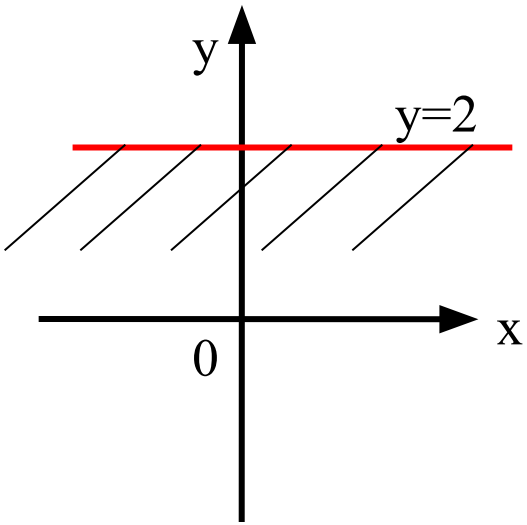

$y<2$;

в)

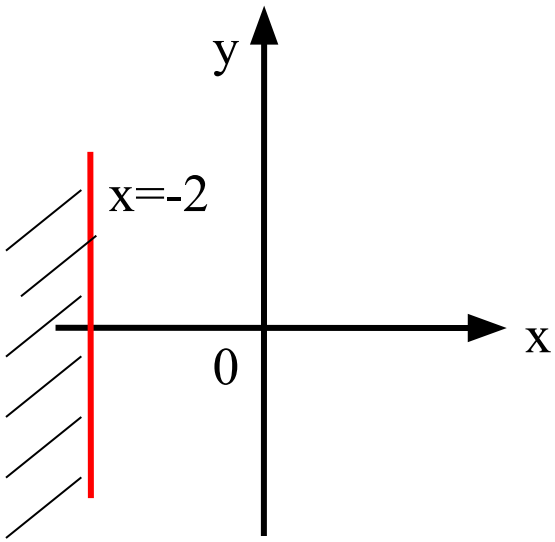

$x \leq -2$.

Изобразите на координатной плоскости множество решений системы неравенства:

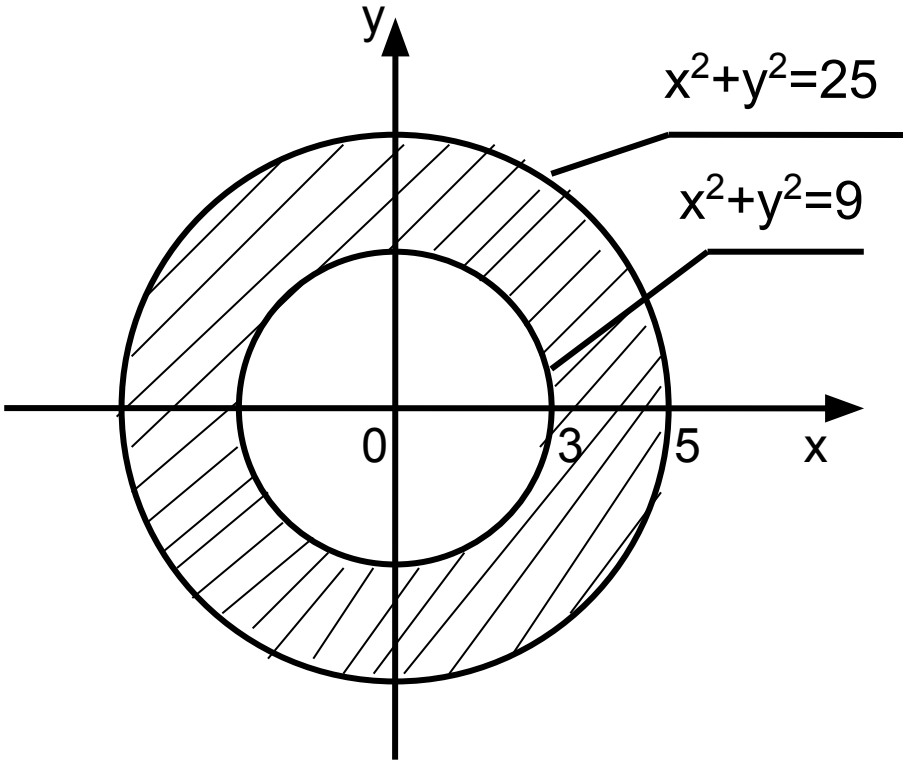

$$\begin{cases} x^2 + y^2 \geq 9, \\ x^2 + y^2 \leq 25. \end{cases}$$