Исследование графика линейной функции.

7

класс

Вспомним …

- Какая функция называется линейной?
- Что является графиком линейной функции? Как построить график?
- Что значит «точка принадлежит графику»?
- Для данных функций определите коэффициент k и число в

$y=5x+4$ $y= 7,6+2x$ $y= 4x$ $y= -6 - 0,5x$

$y= -5x$ $y= -2$

Наблюдение *1*

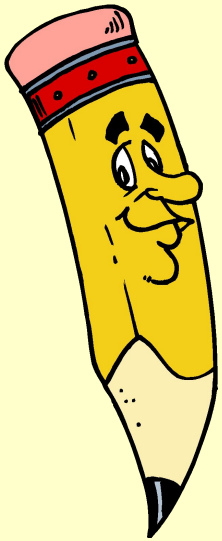

- Рассмотрим функцию y=kx+b такую, что

$k \neq 0$, b=0.

Вид: y=kx

- В одной системе координат построить графики данных функций:

y=3x y=x y=-7x

x		
y		

x		
y		

x		
y		

Каждый график строим соответствующим цветом

Вывод:

График линейной функции вида y=kx проходит через начало координат.

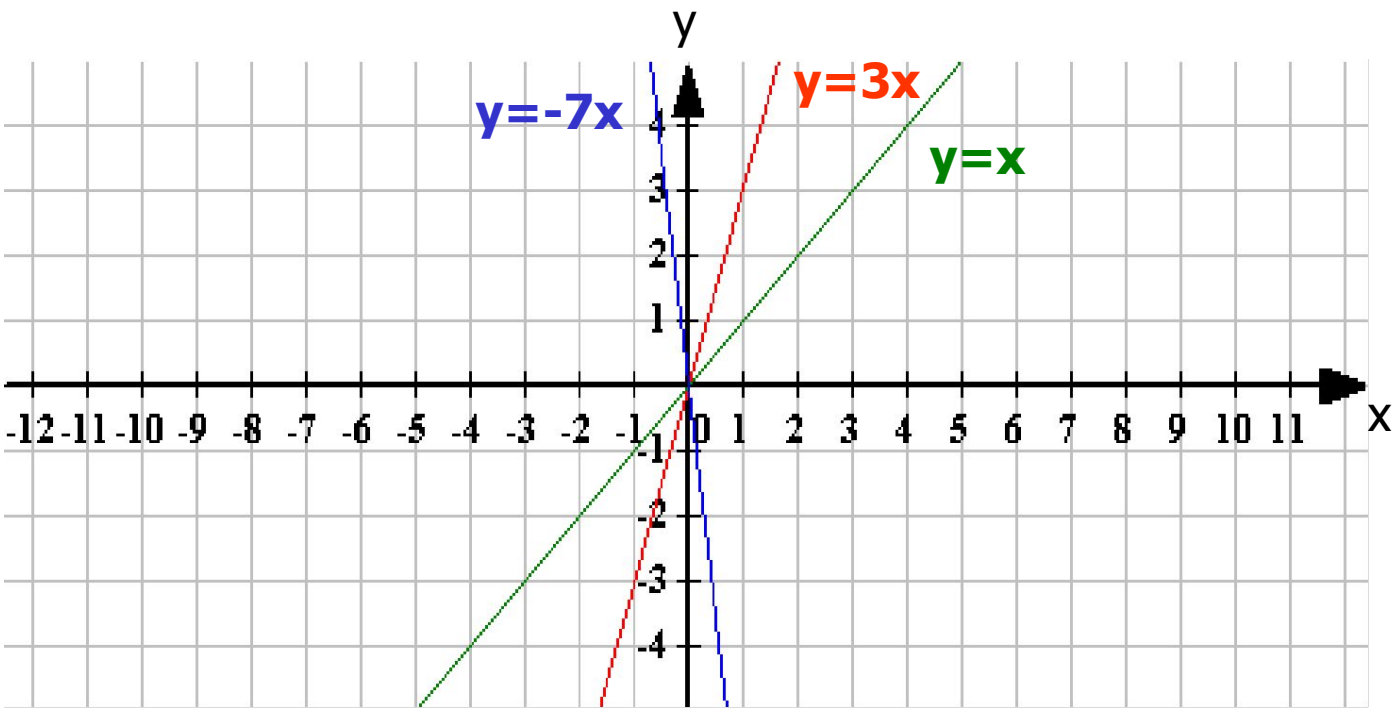

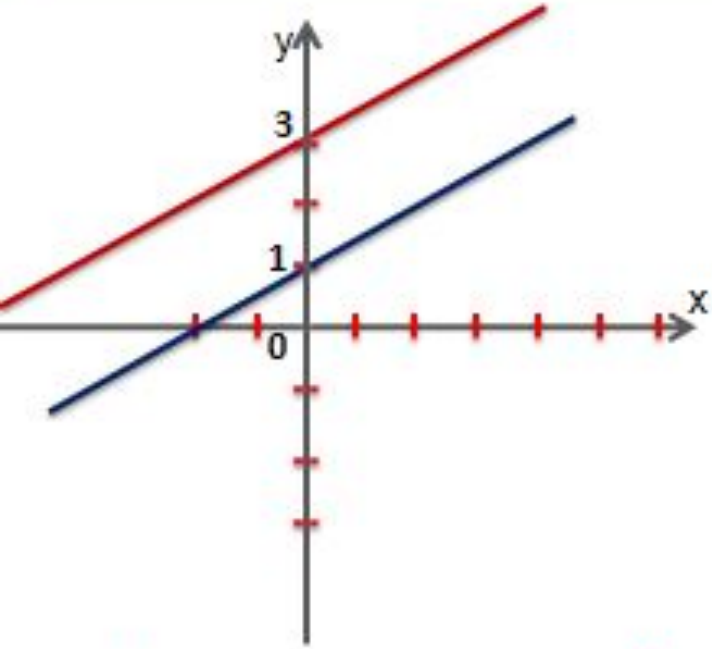

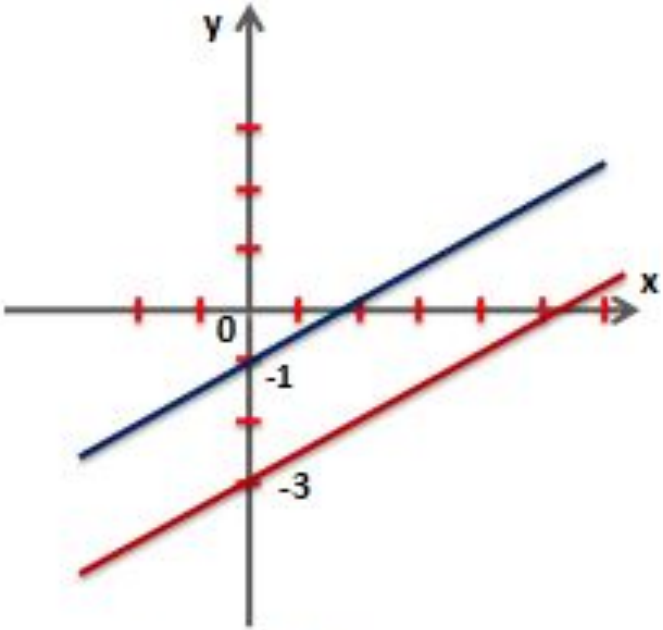

$y=0,5x+3$, $y=0,5x+1$

$y=0,5x-3$, $y=0,5x-1$

Как влияет значение *b* на график функции?

Вывод:

График линейной функции вида y = kx + b пересекает ось OY в точке (0;b).

Наблюдение 2

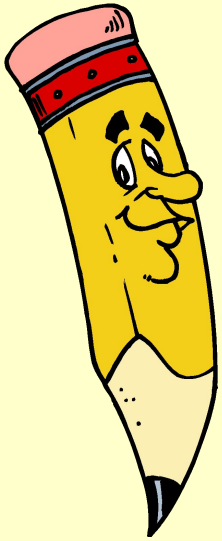

- Рассмотрим функцию y=kx+b, где k=0.

Вид: y=b

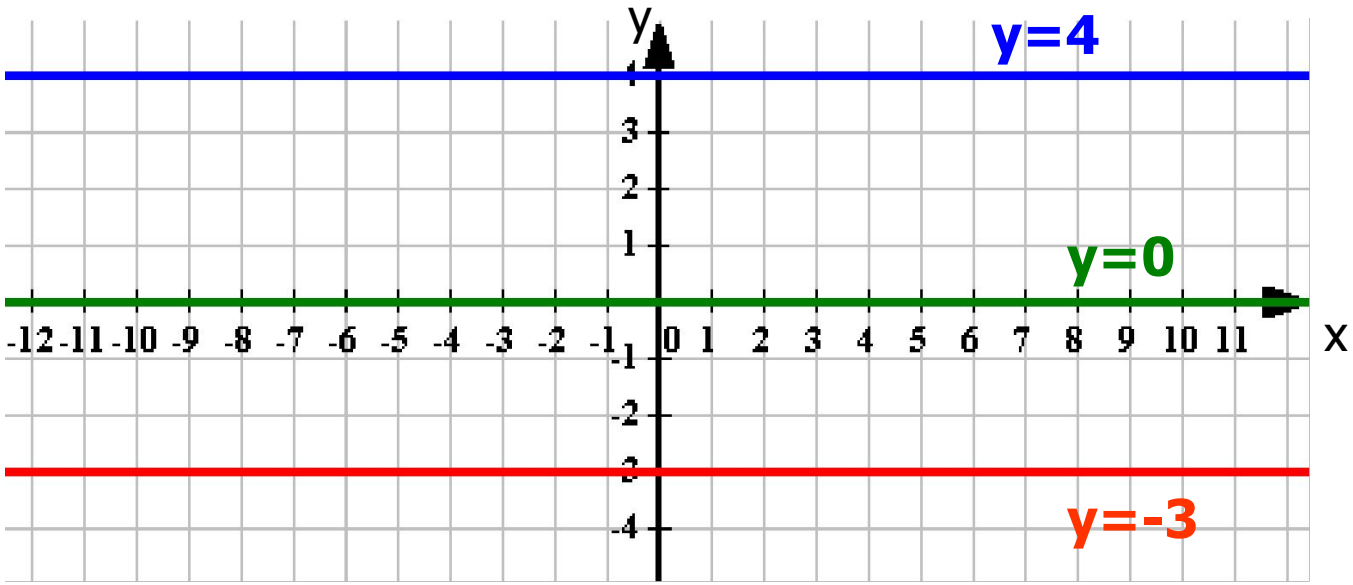

- В одной системе координат построить графики функций:

y=4 y=-3 y=0

Каждый график строим соответствующим цветом

Вывод:

График линейной функции вида y = b проходит параллельно оси OX и пересекает ось OY в точке (0;b).

Наблюдение *3*

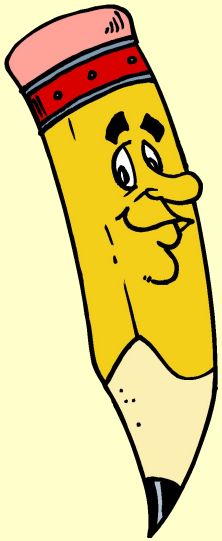

- В одной системе координат построить графики функций:

$y=2x$ $y=2x+3$ $y=2x-4$

x	0	
y	0	

x	0	
y	3	

x	0	
y	-4	

- Каждый график строим соответствующим цветом

Вывод:

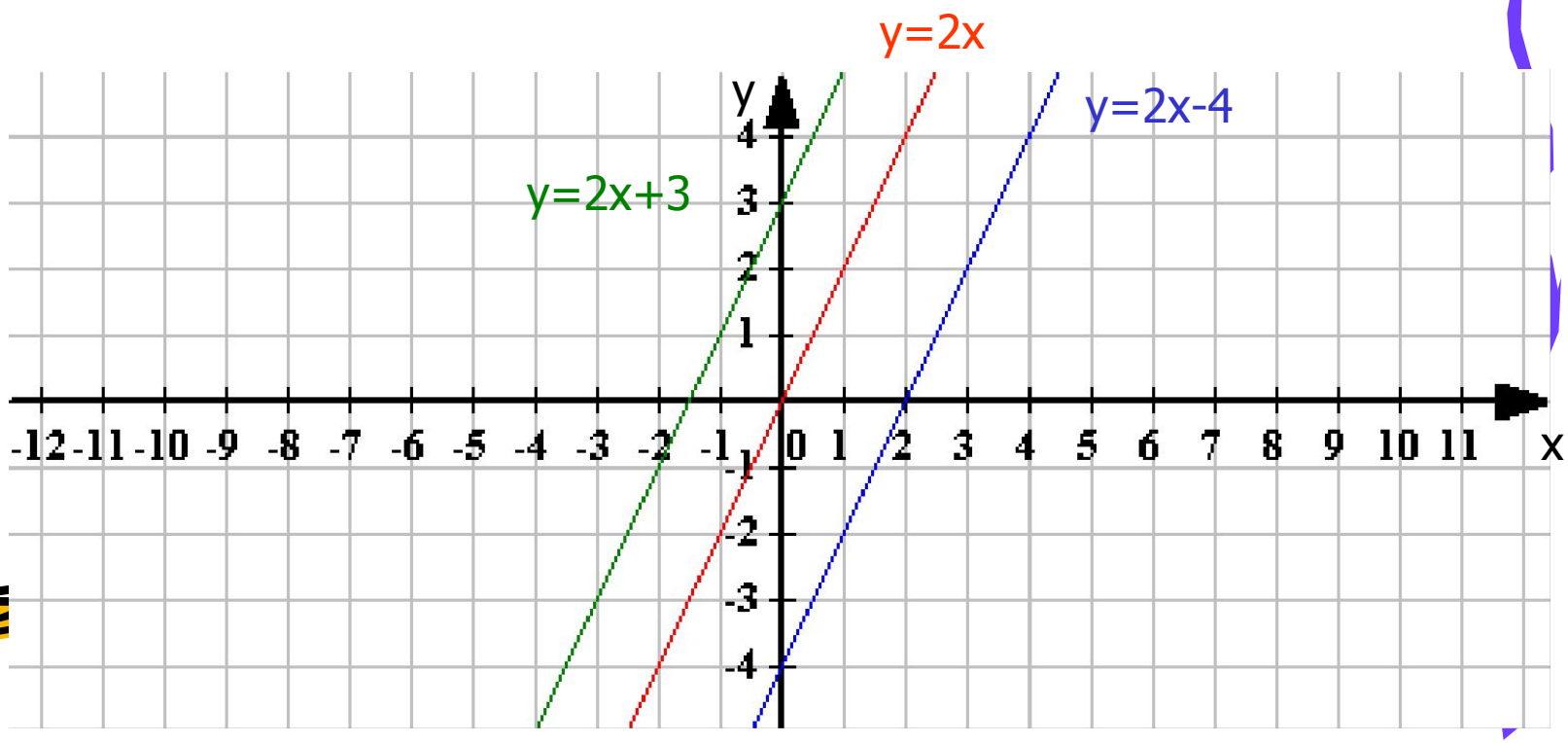

Графики линейных функций вида y=kx+b <u>параллельны,</u> если коэффициенты при x одинаковы.

Наблюдение *4*

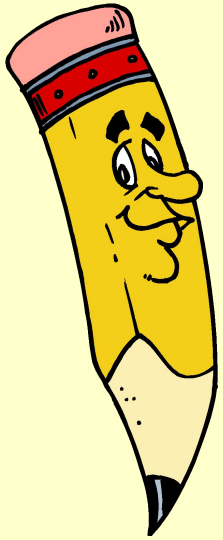

- В одной системе координат построим графики функций:

$y=3x+4$

x		
y		

$Y= -2x+4$

x		
y		

- Графики строим соответствующим цветом

Вывод:

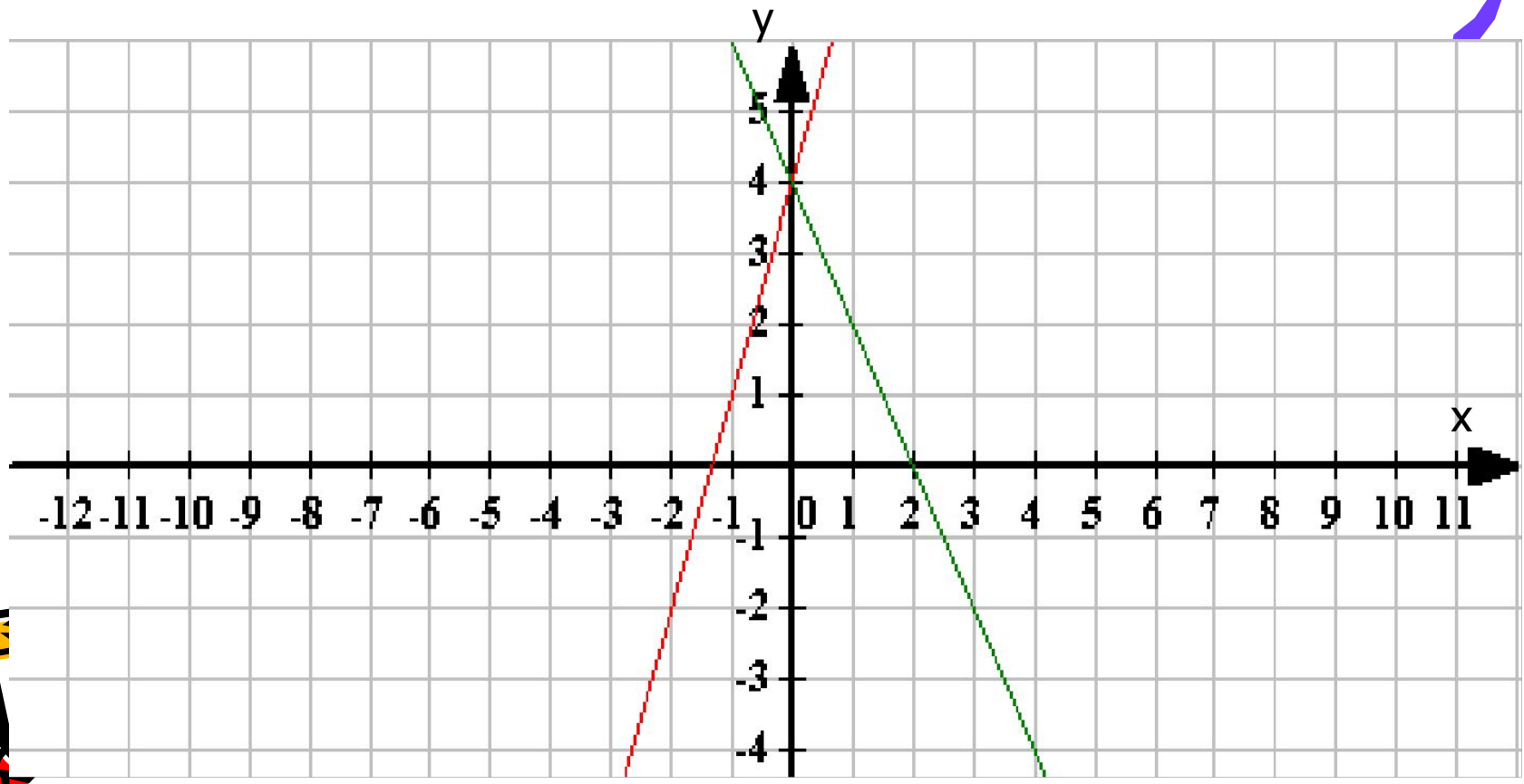

Графики двух линейных функций вида y=kx+b <u>пересекаются,</u> если коэффициенты при x – различны.

Наблюдение 5

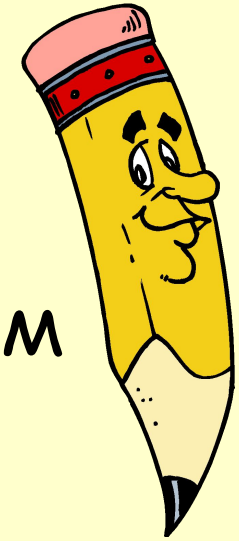

- В одной системе координат построим графики функций:

$y=0,5x-2$

x	0	4
y		

$y=-2x-4$

x	0	-2
y		

$y=4x-1$

x	0	1
y		

$y=-0,25x-3$

x	0	-4
y		

Что получилось?

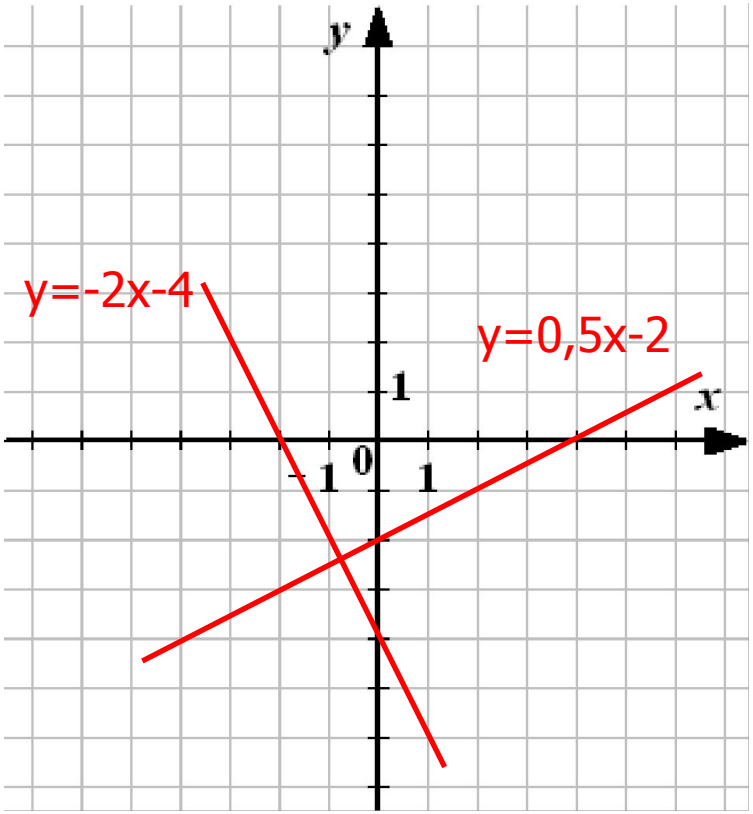

y=0,5x-2

x	0	4
y	-2	0

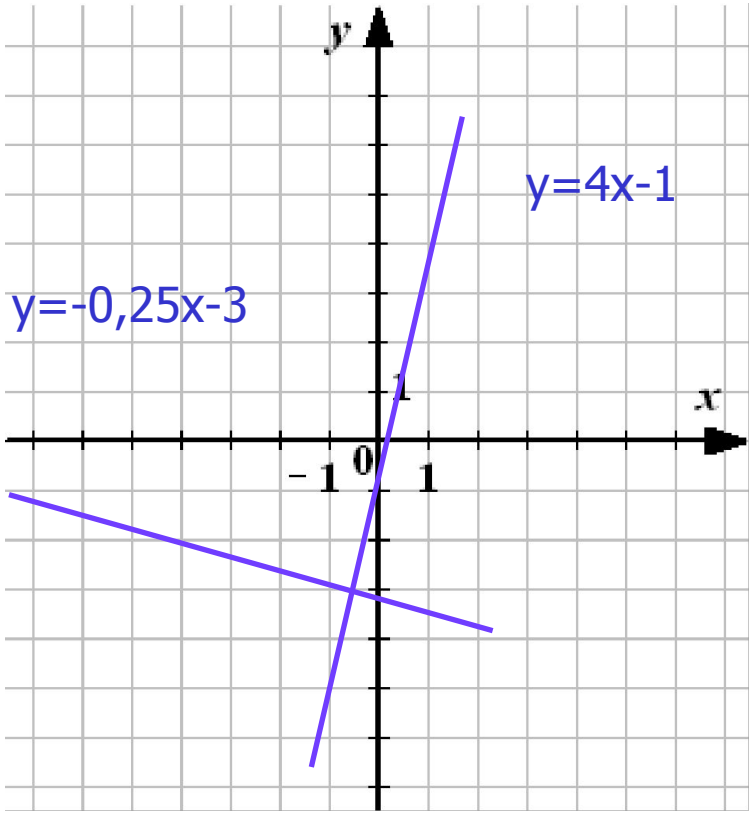

y=-2x-4

x	0	-2
y	-4	0

Вывод:

Графики двух линейных функций вида y=kx+b

<u>взаимно перпендикулярны</u>,

если произведение коэффициентов при x равно « -1».

Вывод:

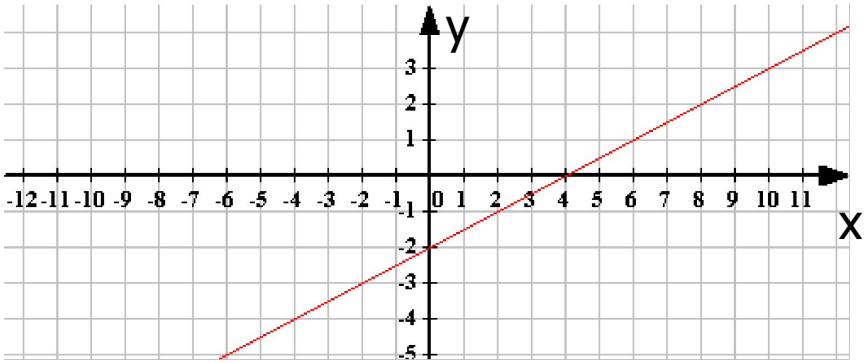

- Если k>0 , то угол наклона графика к оси ОХ острый.
- Функция возрастает.

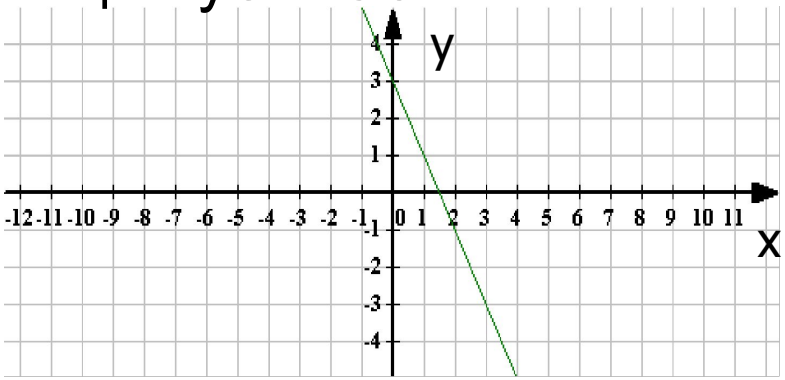

- Если k<0 , то угол наклона графика к оси ОХ тупой.
- Функция убывает.

Поэтому коэффициент **k** называют **угловым коэффициентом** прямой – графика функции y=kx+ b.

Вывод:

Линейные уравнения	Алгебраическое условие	Геометрический вывод
$y = к_1x+b_1$	$к_1 = к_2,\ b_1 \neq b_2$	Прямые параллельны
$y = к_2x+b_2$	$к_1 = к_2,\ b_1 = b_2$	Прямые совпадают
	$к_1 \neq к_2$	Прямые пересекаются
	$к_1\ к_2 = -1$	Прямые перпендикулярны

Вывод:

k / b	k>0	k<0	k=0
$b > 0$	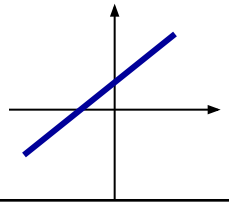	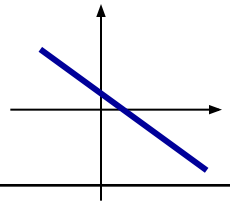	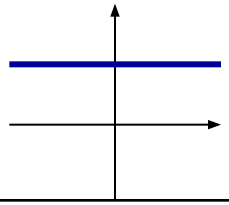
$b < 0$	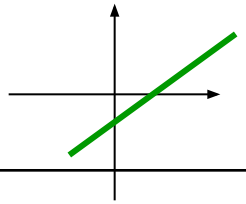	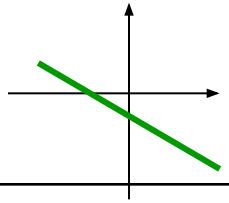	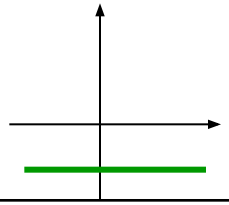
$b = 0$	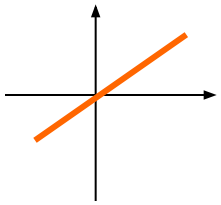	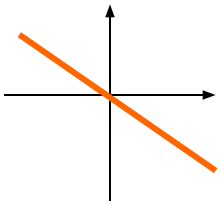	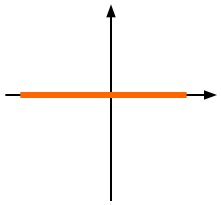

Подумай …

Задание 1

Даны функции:

$y=0,8x+2$ $y=15-1,5x$ $y=-3/2x+6$
$y=4/5x-19$ $y=1,5x-15$ $y=0,8x$

1) Назовите те из них, графики которых параллельны, пересекаются.
2) Назовите для каждой функции точку пересечения графика с осью ОУ.

Задание 2

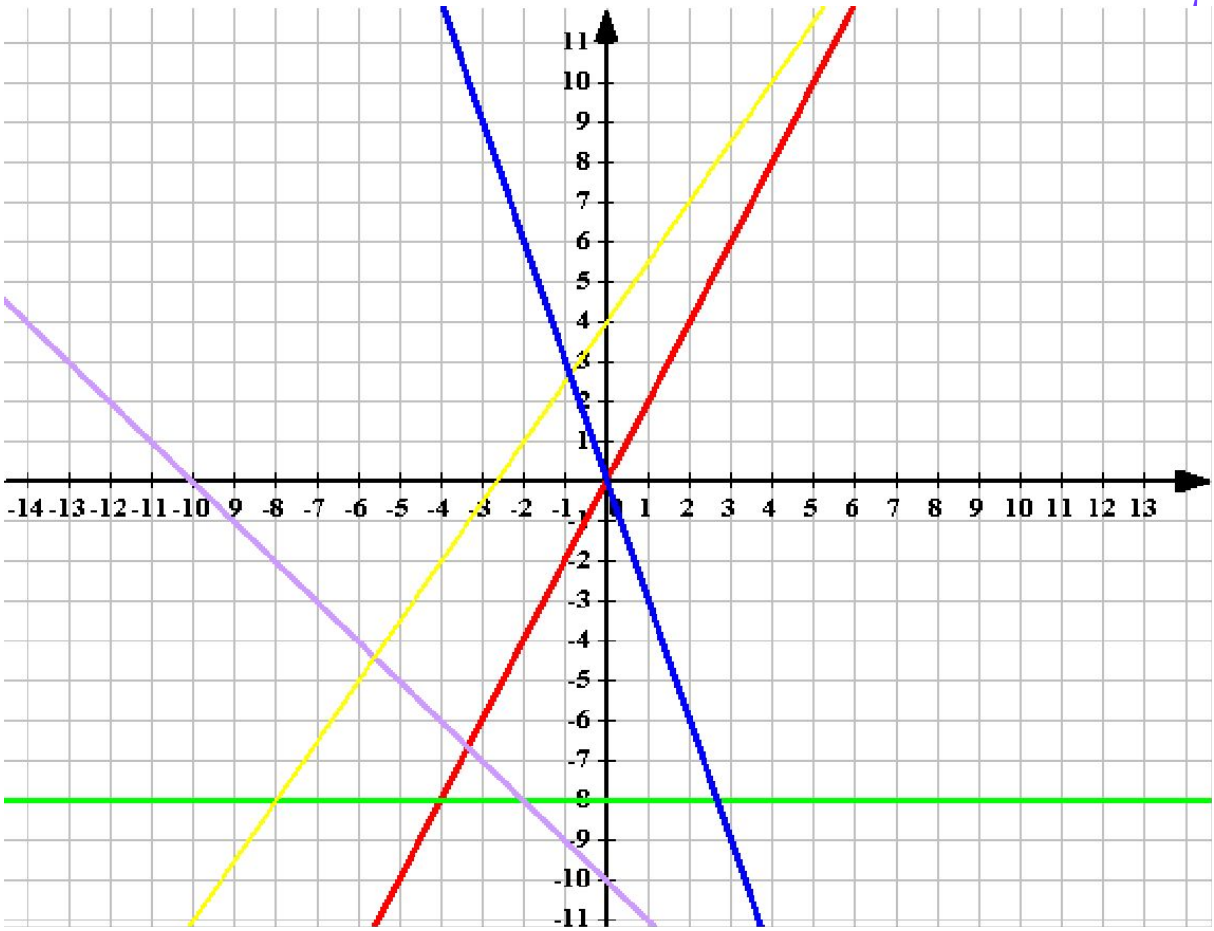

По данным рисунка определить какой график соответствует каждой из данных функций:

А) $y = -3x$

Б) $y = -x - 10$

В) $y = 2x$

Г) $y = 1{,}5x + 4$

Д) $y = -8$

Проверь себя …

Дана функция $y = 4x + 5$

Задайте формулой:

- функцию, график которой будет параллелен графику данной линейной функции;

- функцию, график которой будет параллелен графику данной линейной функции и проходить через начало координат;

- функцию, график которой будет пересекать перпендикулярно график данной линейной функции;

- функцию, график которой будет пересекать график данной линейной функции в точке $(0;5)$ и будет параллелен оси X.

Выполни дома …

- Прочитать *§ 32,* учить конспект
- Упражнения

  607 (6)

  608 (2)

  609 (2)

  611

Спасибо за урок !
До свидания !