Алгебра

- 8 класс

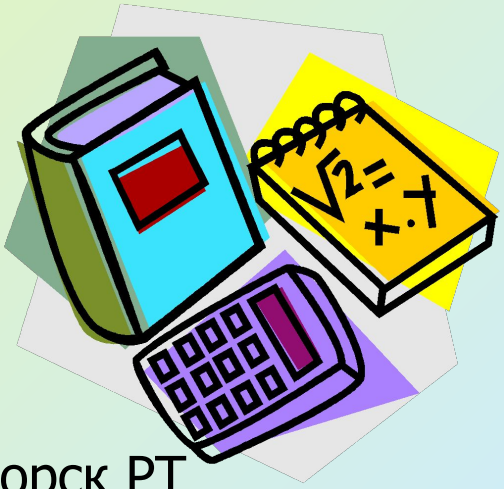

Учитель: Гаязова О.Д.
лицей № 12 г.Лениногорск РТ

ТЕМА УРОКА

Как построить график функции $y=f(x+L)+m$, если известен график функции $y=f(x)$.

Цель урока:

Научиться строить график функции

$$y=f(x+L)+m.$$

Устная работа

- Назовите координаты вершины параболы, направление её ветвей, уравнение оси симметрии:

а) $y=x^2 - 1$; б) $y=-2x^2 + 5$;

в) $y=(x-2)^2$; г) $y=1/2(x+2)^2$.

$y=(x+3)^2-4$

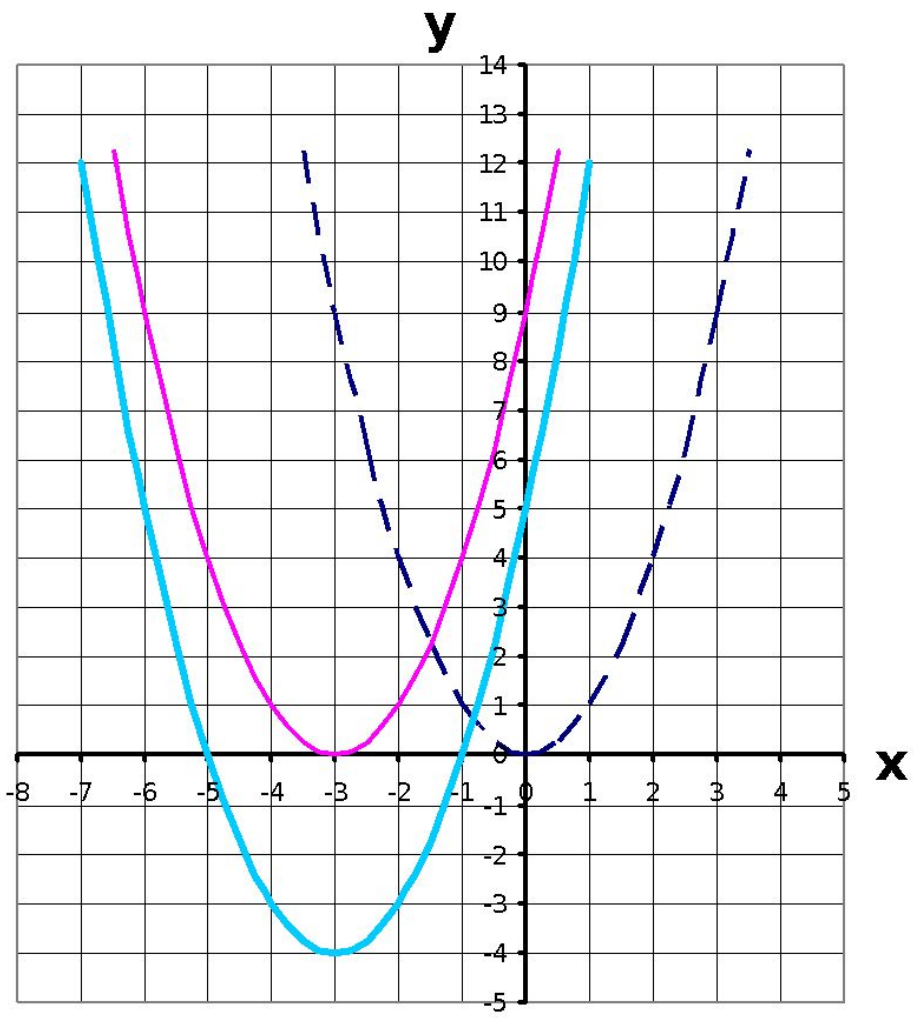

$y=(x+3)^2-4$

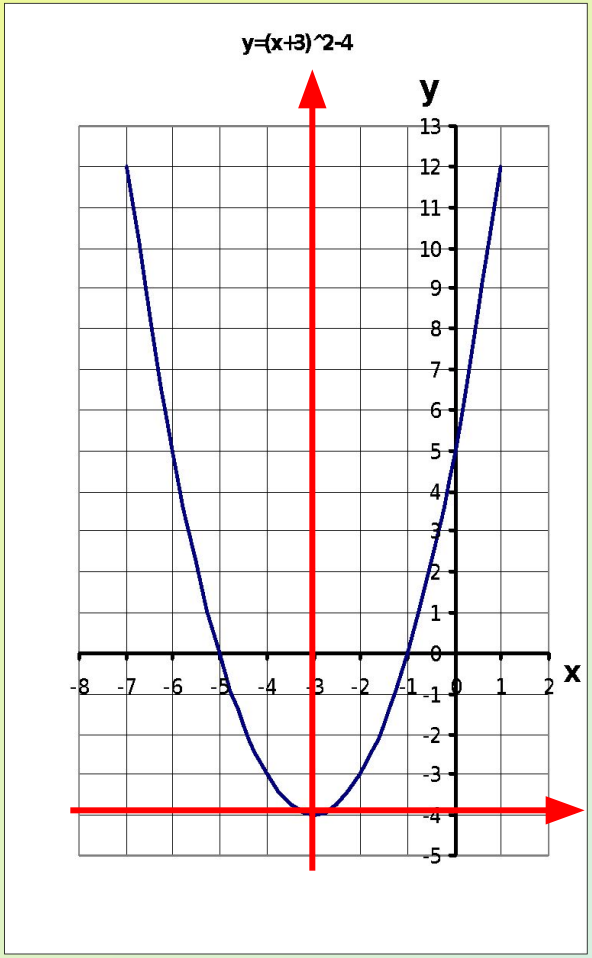

Построить график функции $y=-(x-5)^2+2$.

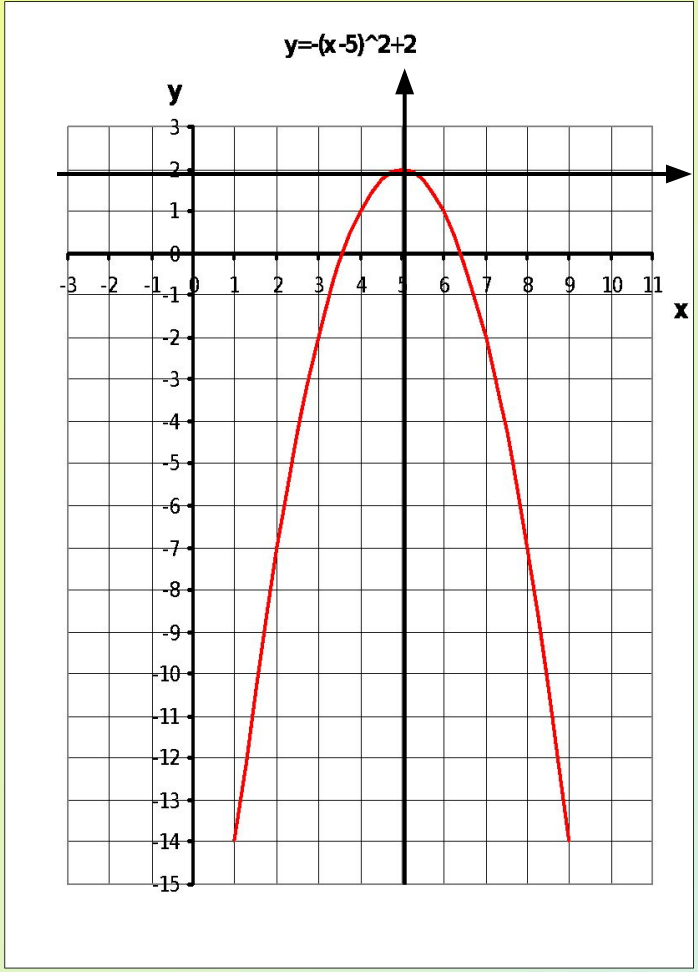

Алгоритм 1

- 1. Построить график функции y=f(x).
- 2. Осуществить параллельный перенос графика функции y=f(x) вдоль оси x на $|\ell|$ единиц масштаба влево, если $\ell>0$, и вправо, если $\ell<0$.
- 3. Осуществить параллельный перенос полученного на втором шаге графика вдоль оси y на $|m|$ единиц масштаба вверх, если $m>0$, и вниз, если $m<0$.

Алгоритм 2

- 1.Перейдем к новой системе координат, проведя вспомогательные прямые x=-*L*, y=m (т.е. выбрав началом новой системы точку(-*L*;m)).
- 2. В новой системе координат построить график функции y=f (x).

Самостоятельная работа

Вариант 1	Вариант 2
1. $y=(x+2)^2-4$	1. $y=(x-2)^2-3$
2. $y=-(x-1)^2+3$	2. $y=-(x+1)^2+4$

Вариант 1

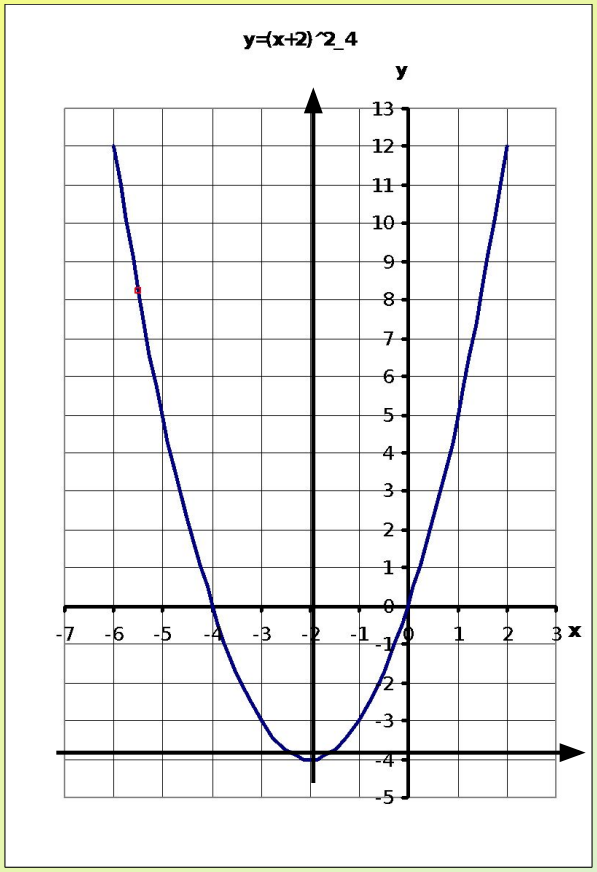

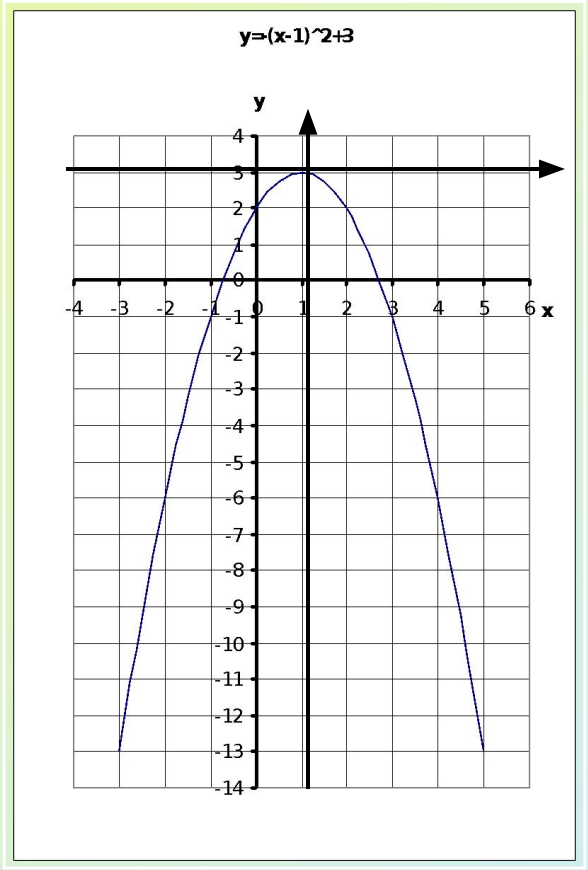

Вариант 2

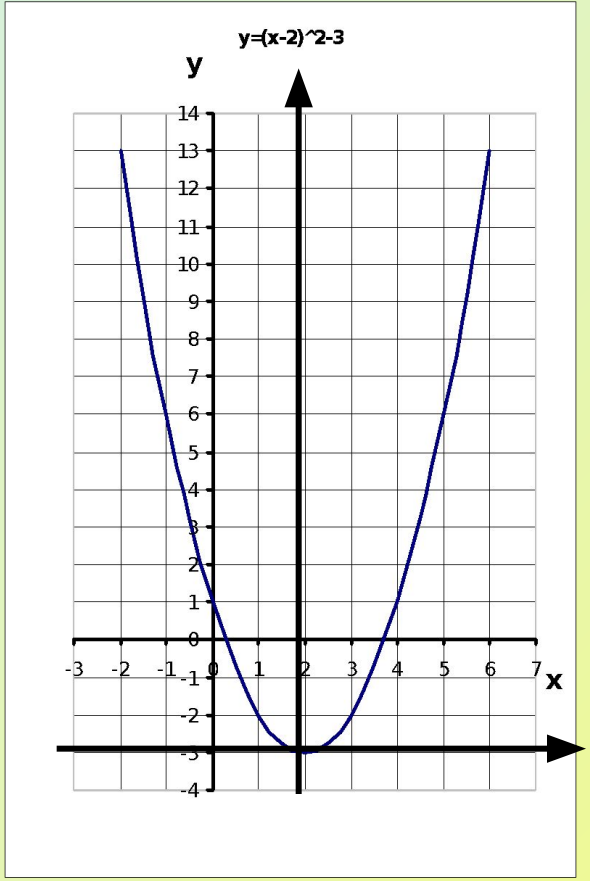

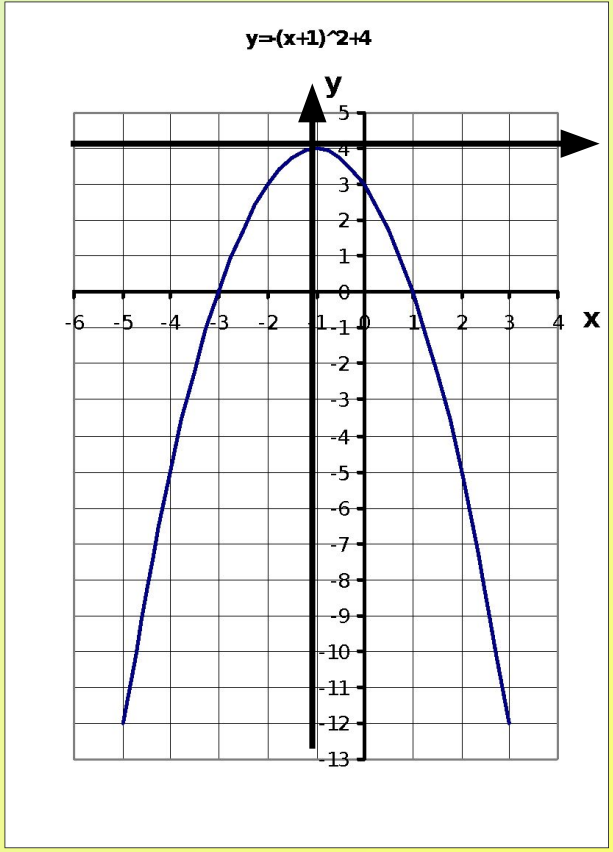

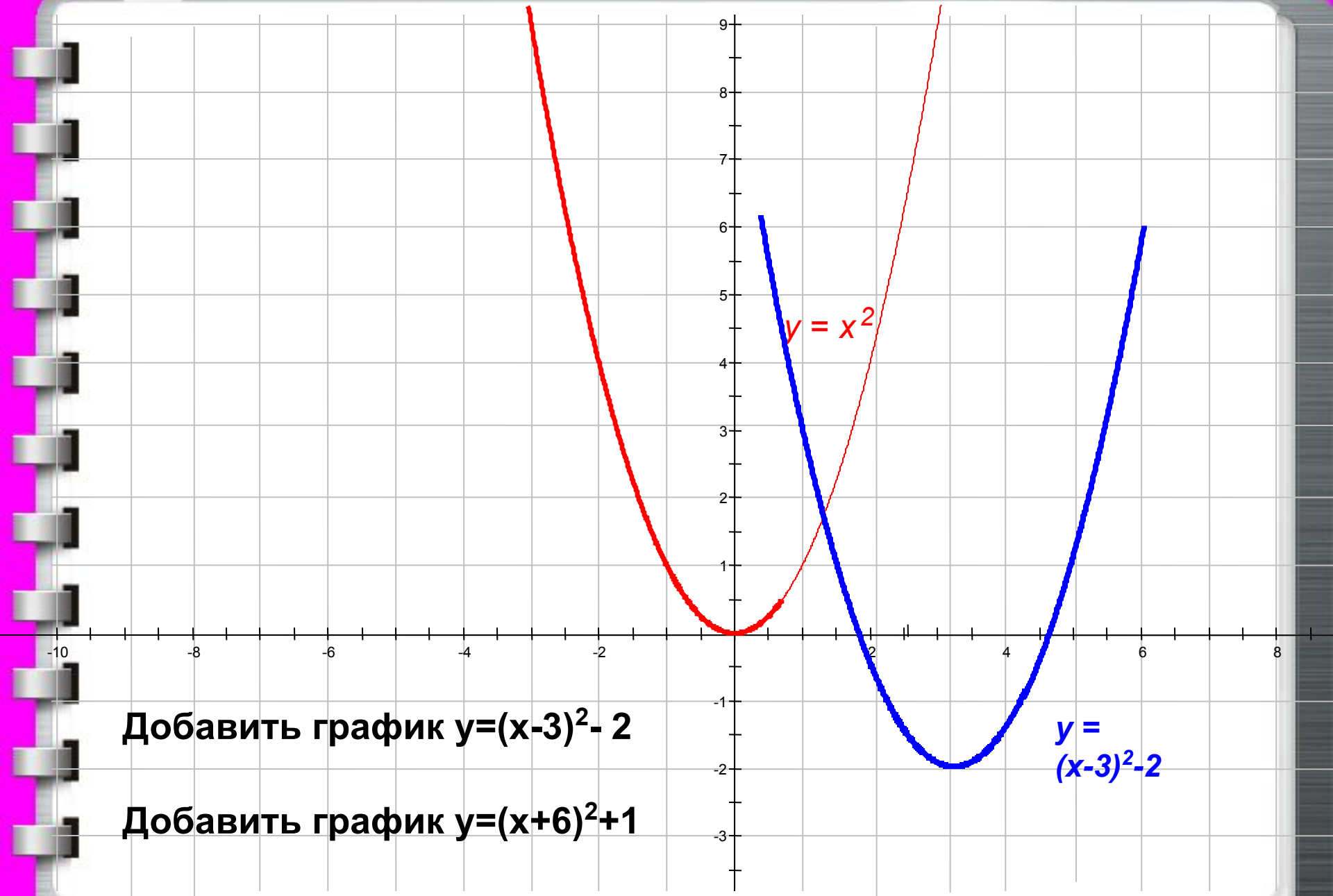

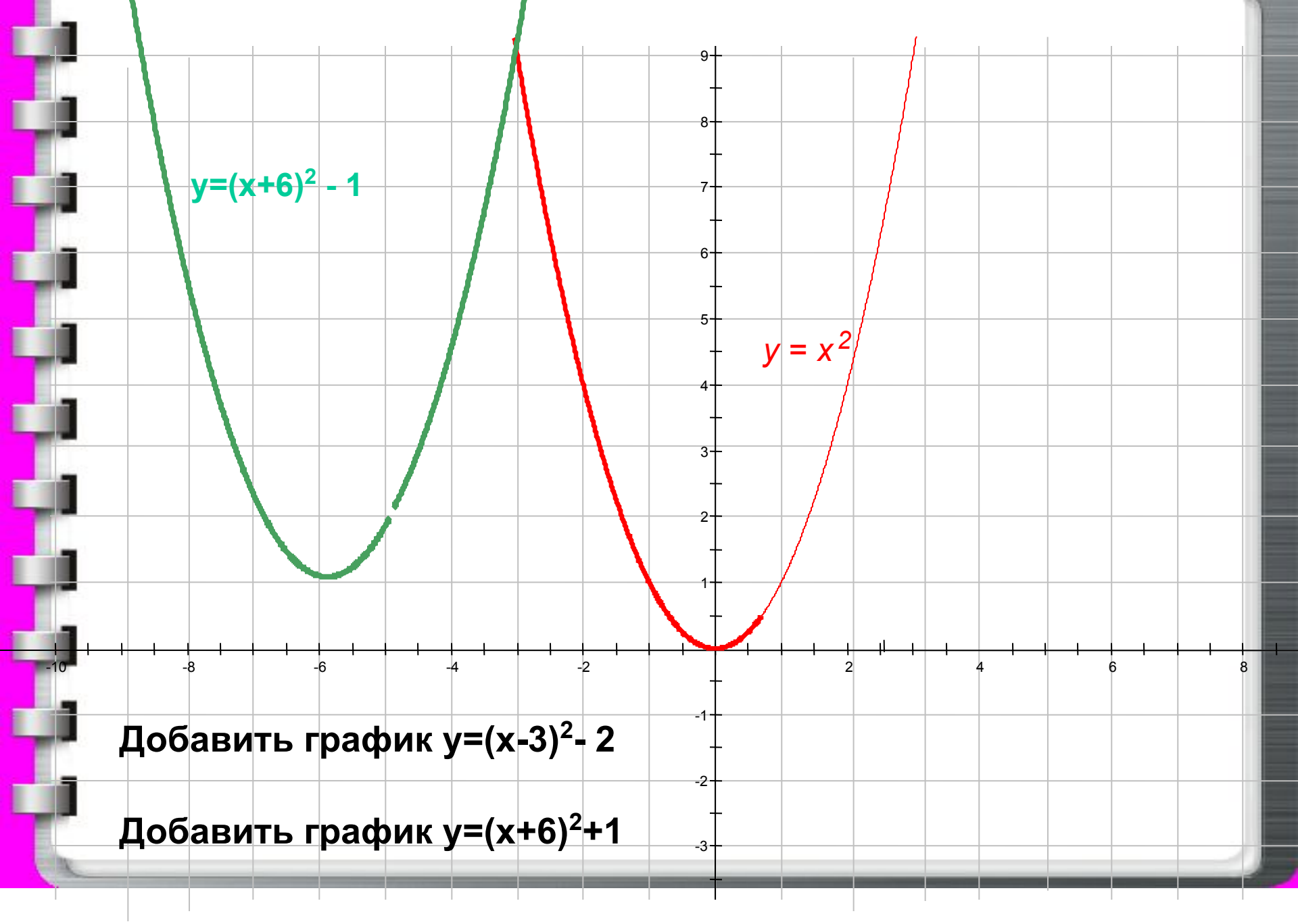

Добавить график $y=(x-3)^2-2$

Добавить график $y=(x+6)^2+1$

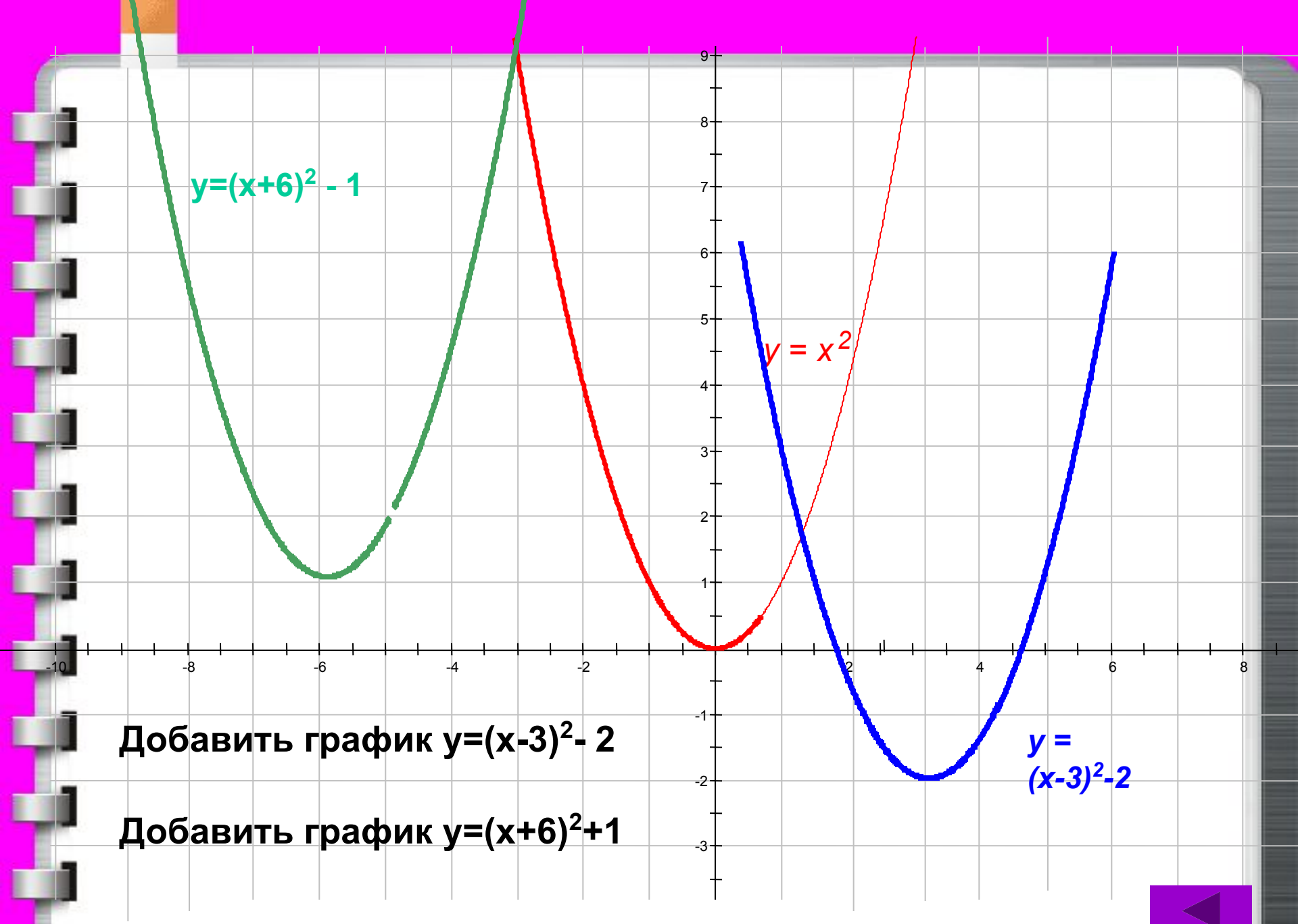

Добавить график $y=(x-3)^2-2$

Добавить график $y=(x+6)^2+1$

Добавить график $y=(x-3)^2-2$

Добавить график $y=(x+6)^2+1$

g(x) = f(x) + a

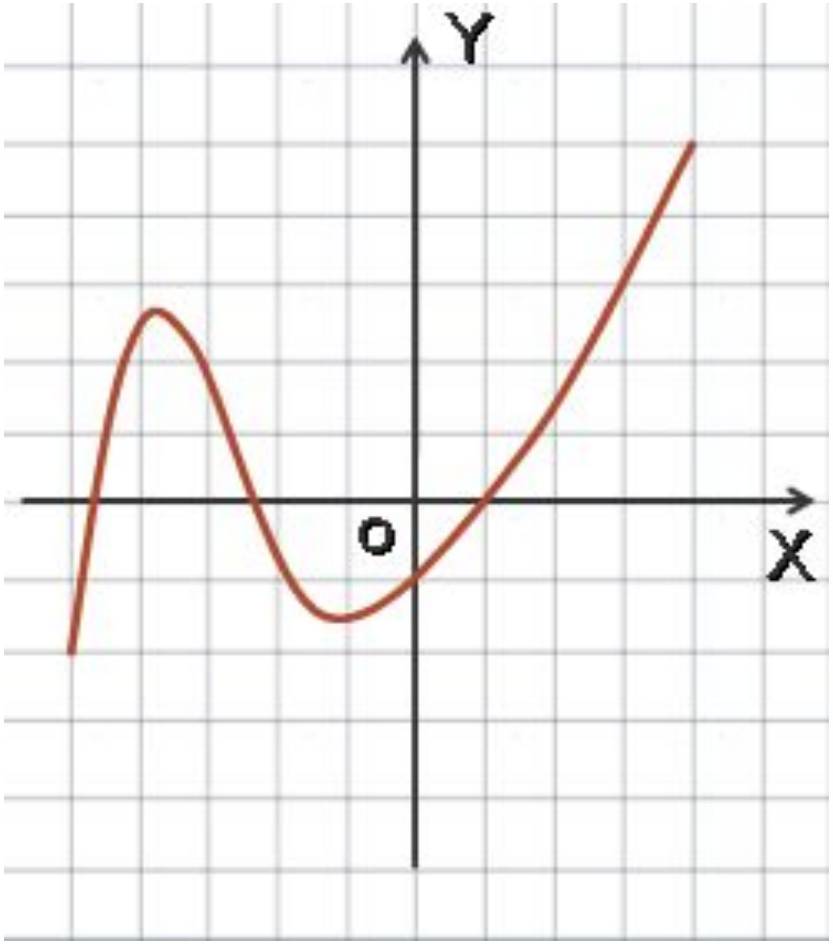

Гg получается из Гf параллельным переносом на «а» единиц вдоль оси (OY).

Попробуй сам!

a = 2 a = - 3

g(x) = f(x) + a

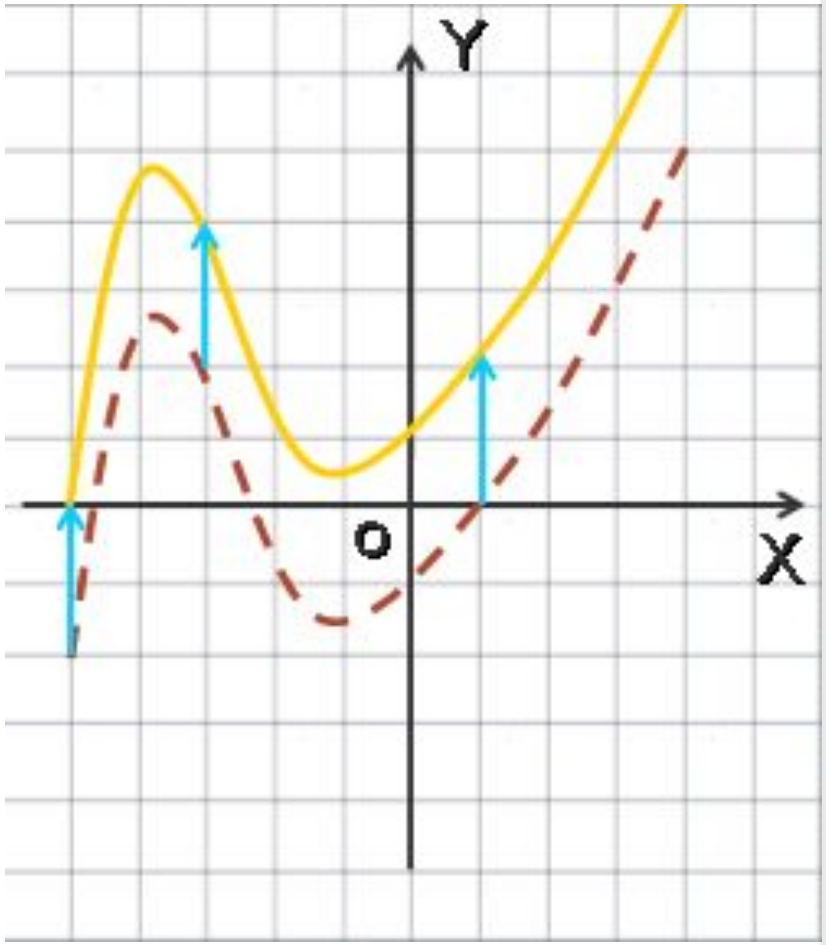

Гg получается из Гf параллельным переносом на «а» единиц вдоль оси (OY).

Попробуй сам!

a = 2 a = - 3

g(x) = f(x) + a

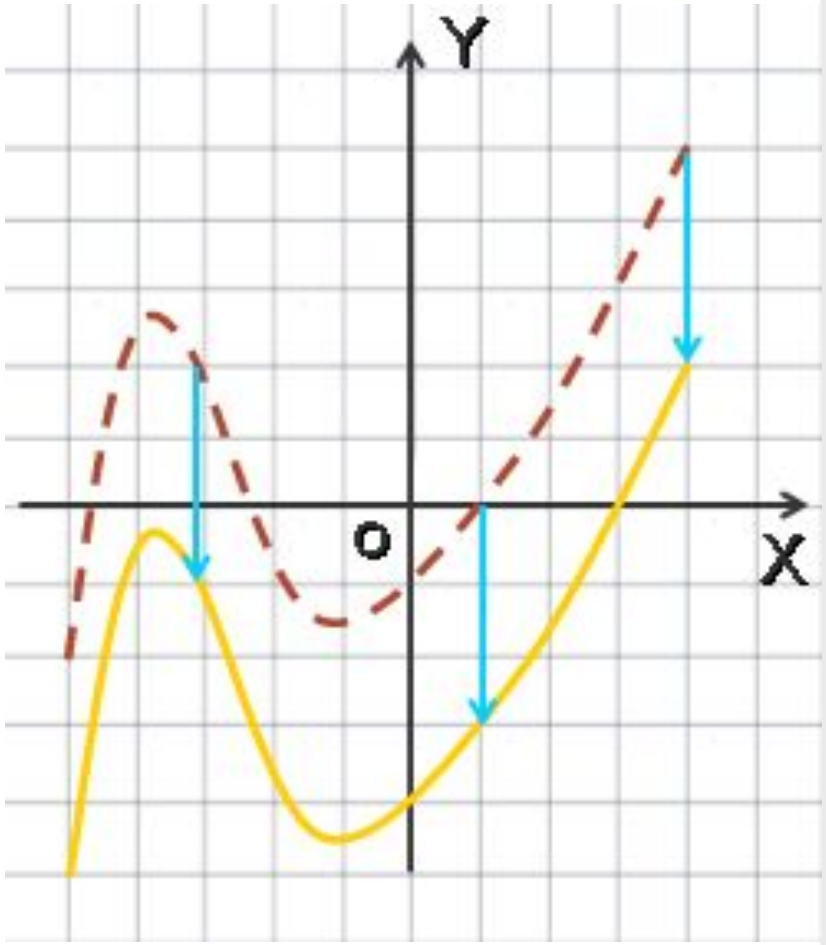

Гg получается из Гf параллельным переносом на «а» единиц вдоль оси (OY).

Попробуй сам!

a = 2 a = - 3

g(x) = f(x + a)

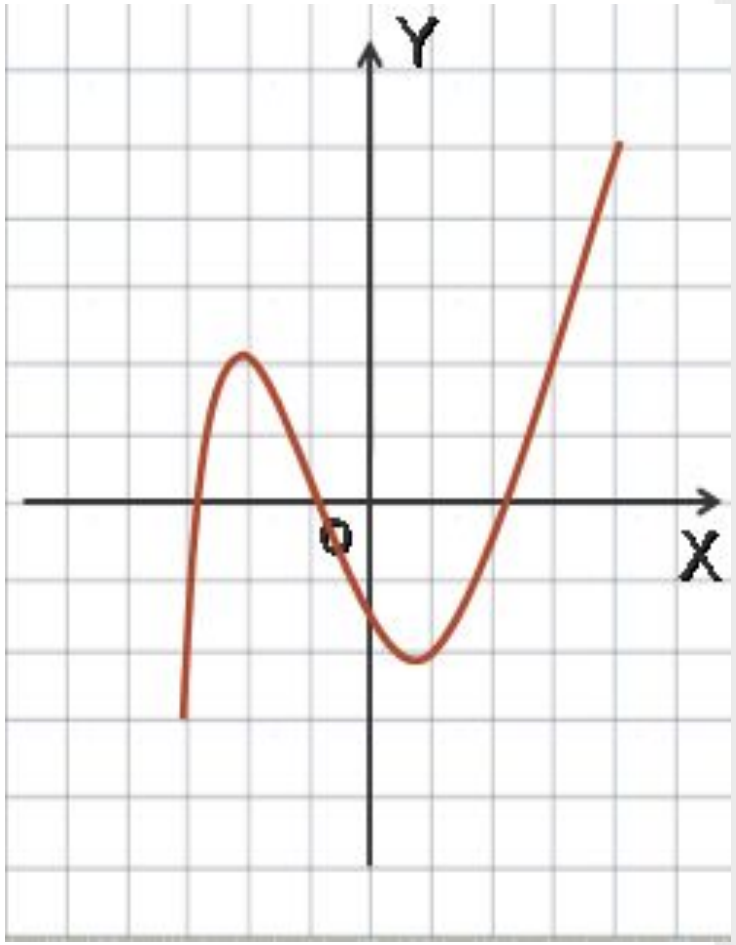

Гg получается из Гf параллельным переносом на «-а» единиц вдоль оси (ОХ)

Попробуй сам!

а = 3 а = - 2

g(x) = f(x + a)

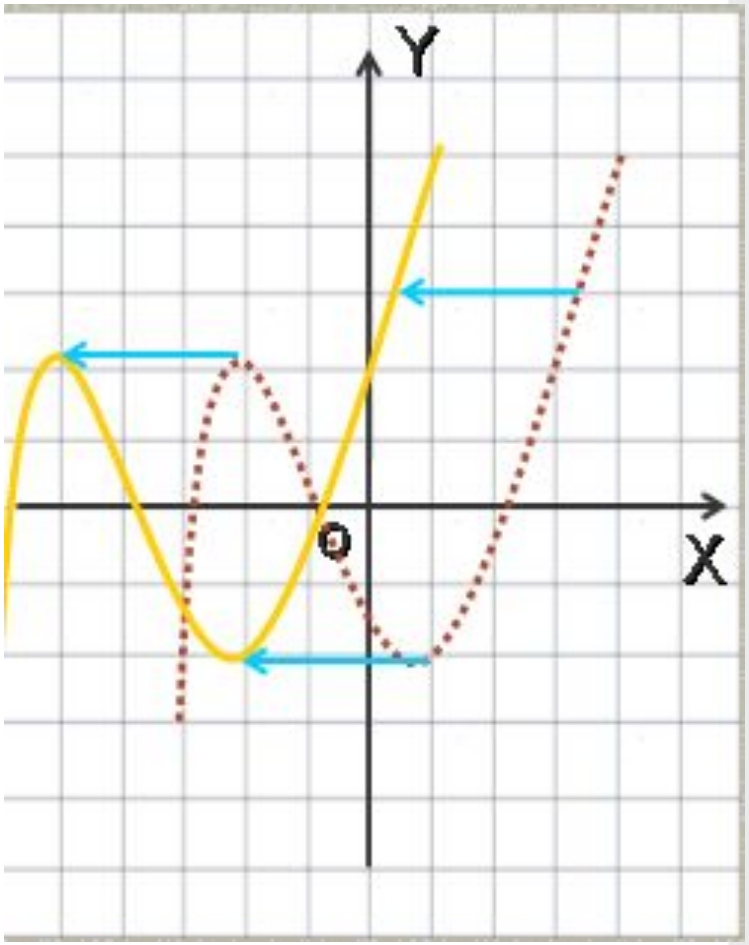

Гg получается из Гf параллельным переносом на «-а» единиц вдоль оси (ОХ)

Попробуй сам!

а = 3 а = - 2

g(x) = f(x + a)

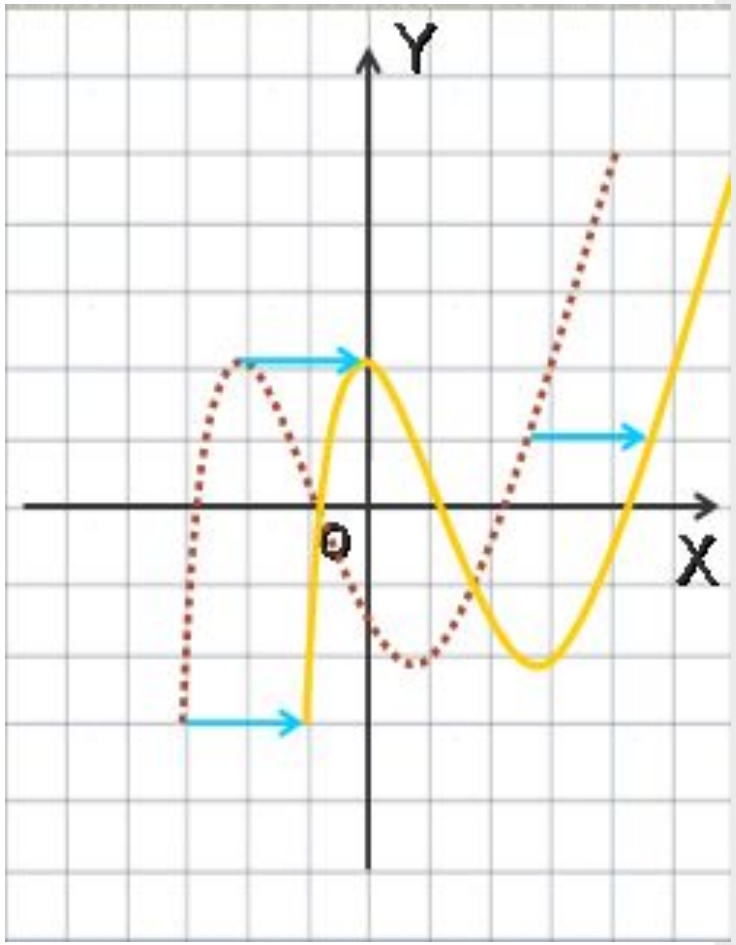

Гg получается из Гf параллельным переносом на «-а» единиц вдоль оси (ОХ)

Попробуй сам!

а = 3 а = - 2

Домашнее задание

- § 10
- № 10.36(в, г);
- № 10.41(а);
- № 10.35(а; б).

Литература

- 1. Учебник. А.Г. Мордкович, Алгебра, 8 класс, для классов с углубленным изучением математики.
- 2. Задачник. Л.И. Звавич, А.Р. Рязоно-новский, Алгебра 8 класс, для классов с углубленным изучением математики.

3. Тесты, Алгебра 7-9, А.Г. Мордкович Е.Е. Тульчинская.