Линейная функция

Урок обобщающего повторения

Цели урока:

- **Обобщить знания по теме «Линейная функция» и «Равномерное прямолинейное» движение».**
- **Построение целостной системы знаний через межпредметные связи математики и физики.**
- **Формирование умения решать прикладные задачи:**
  - **Учить производить переход от реальной ситуации к построению математической модели;**
  - **Учить осуществлять поиск подходящего метода решения математической задачи;**
  - **Учить выявлять соответствие полученных результатов к исходной ситуации.**

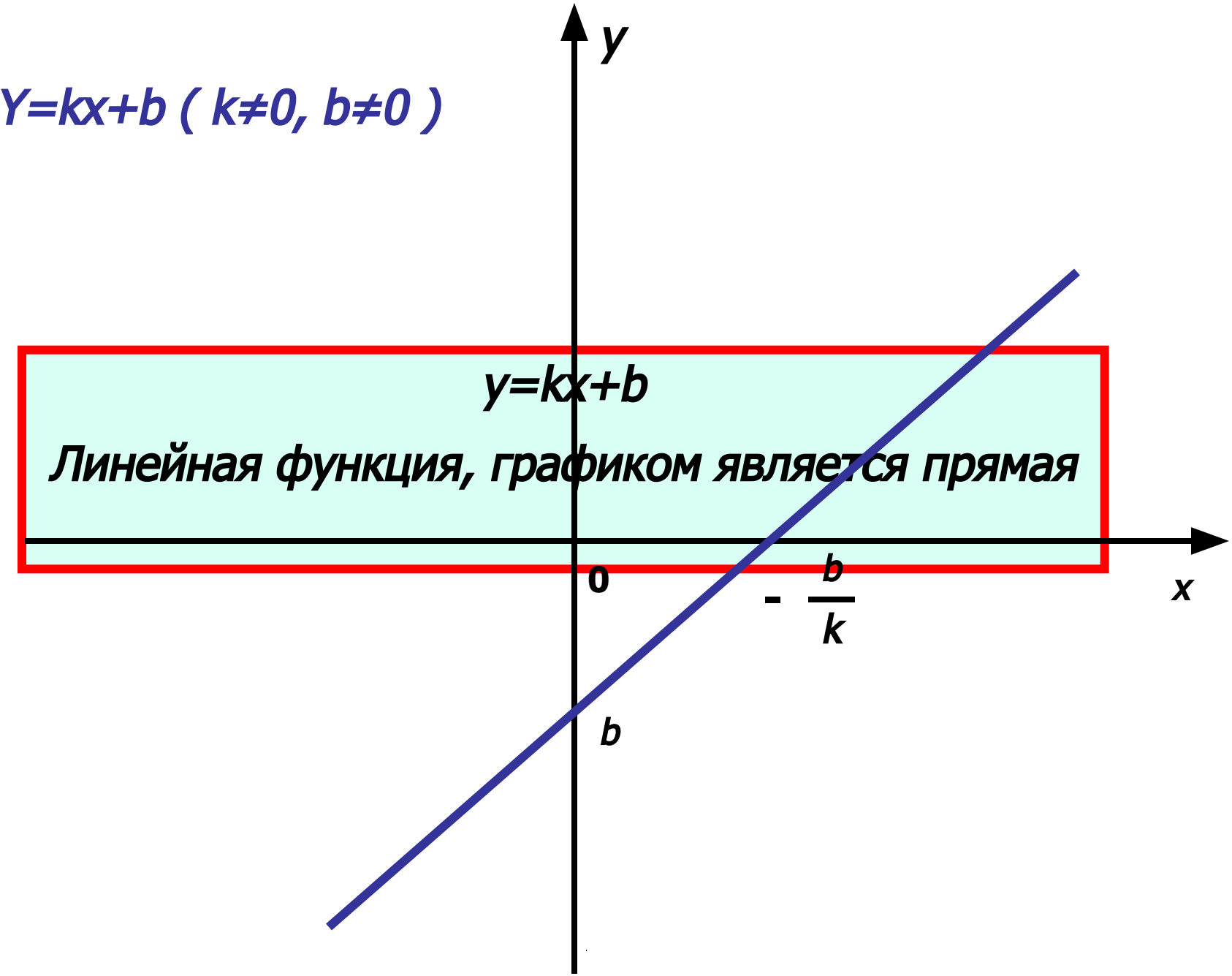

$Y=kx+b$ ($k\neq0$, $b\neq0$)

$y=kx+b$

Линейная функция, графиком является прямая

$y=kx+b$

Линейная функция, графиком является прямая

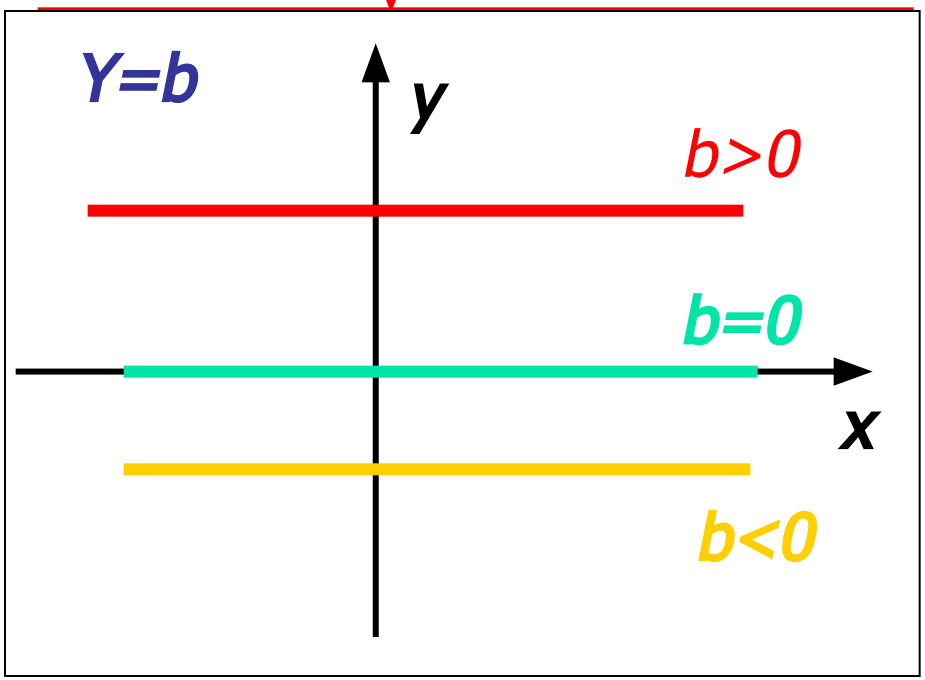

$k=0$

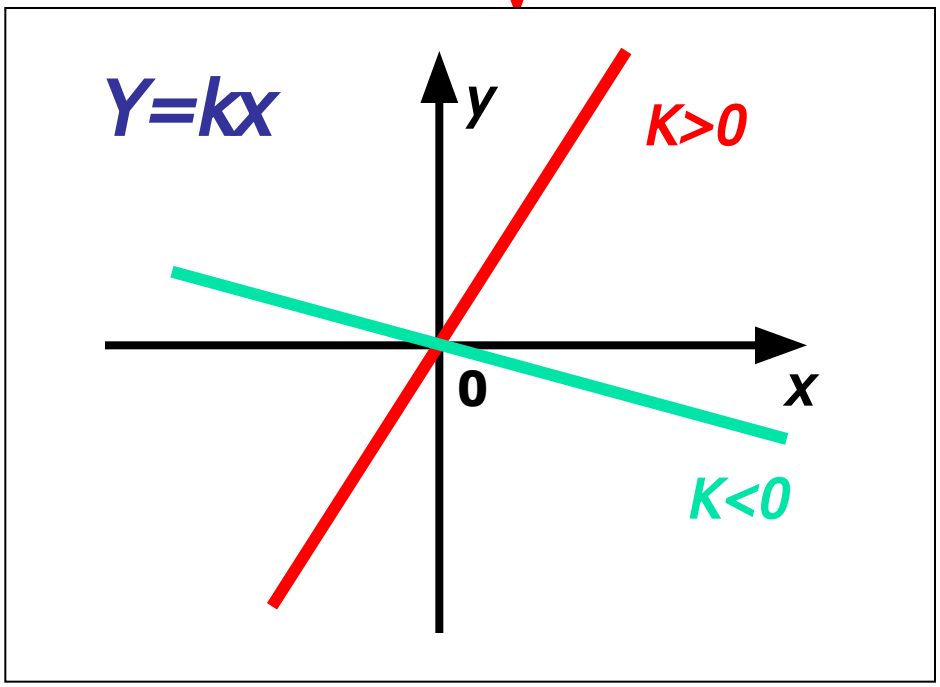

$b=0$

Определите, какому графику линейной функции соответствует каждая из формул?

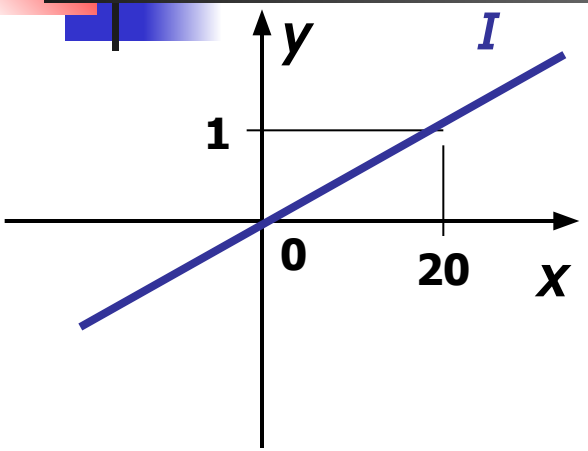

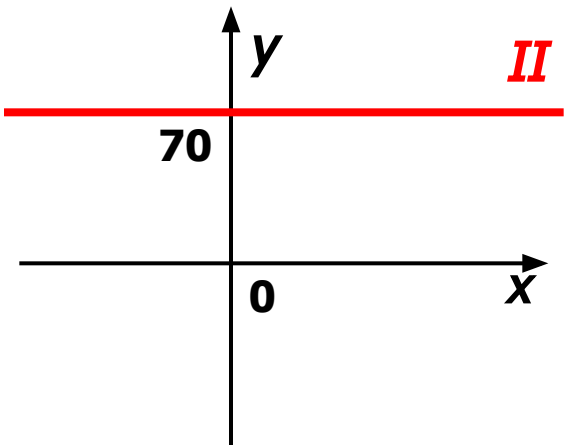

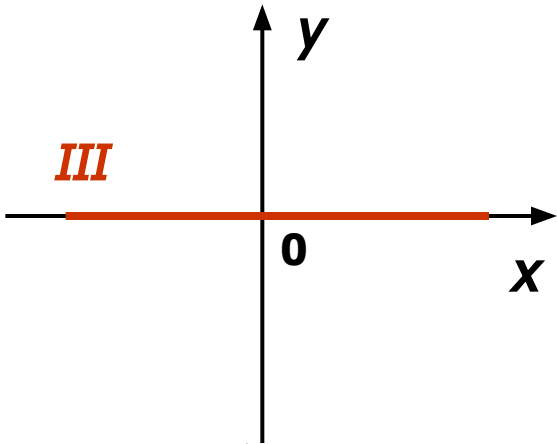

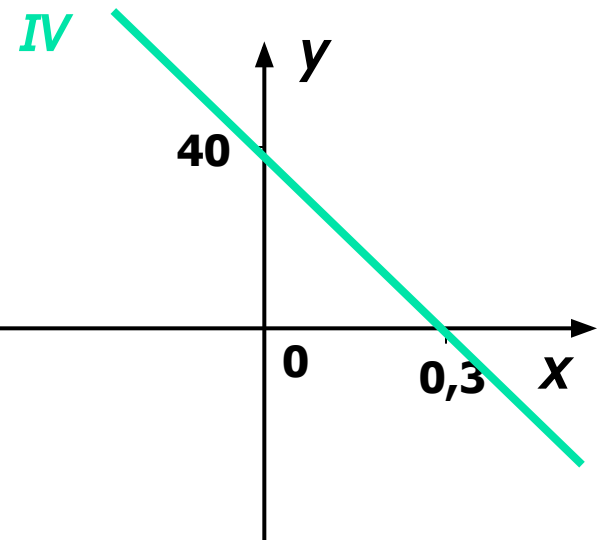

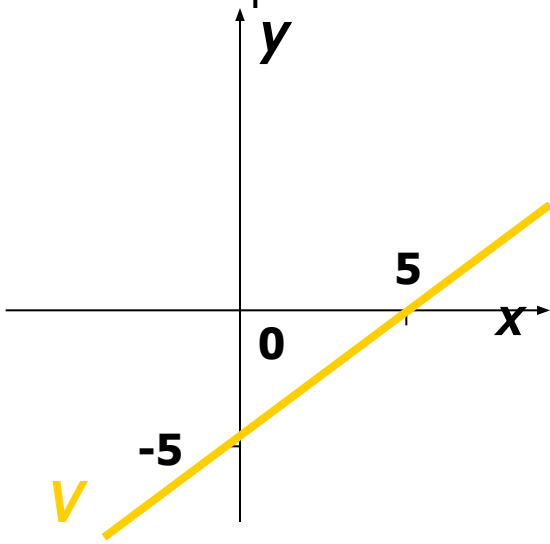

$y=70$

$y=x-5$

$y=40-120x$

$Y=0$

$y=0,05x$

Примеры линейных зависимостей

$$C=\pi d$$

$$M=\nu\rho$$

$$P=4a$$

$$S=vt$$

$$X=x_0+vt$$

Графики зависимости скорости от времени

- *Изменялась ли скорость тела с течением времени? Чему равна скорость?*

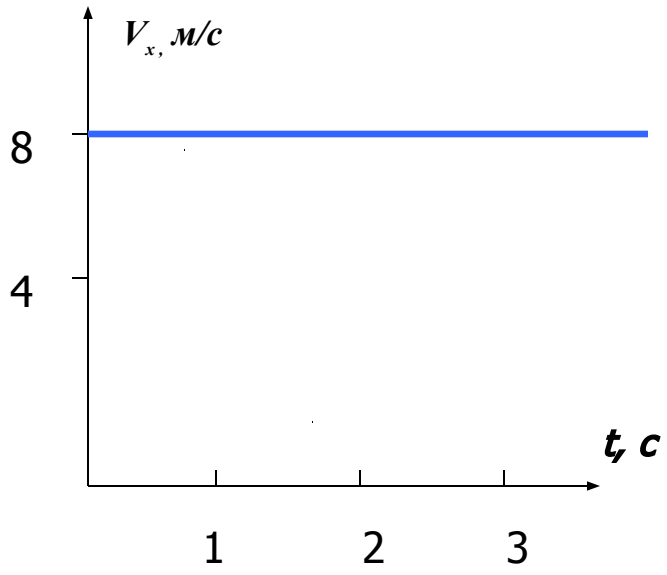

- *Скорость какого тела больше? Какое расстояние пройдёт каждое тело за 5 с?*

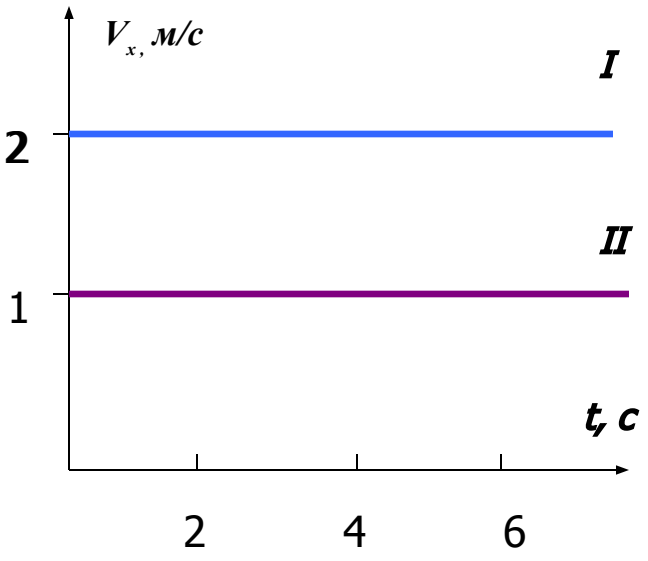

Графики зависимости перемещения от времени

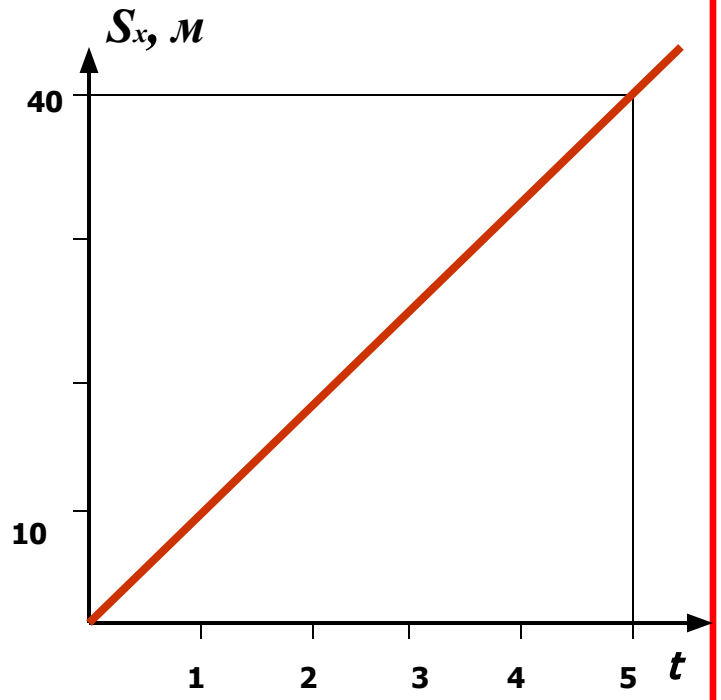

- *С какой скоростью двигалось тело?*

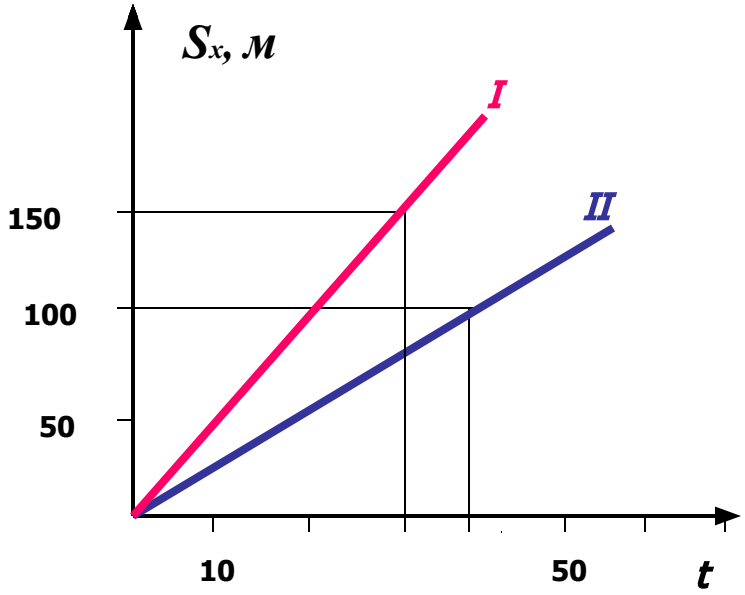

- *Определите скорость каждого тела. Что можно сказать о движении тел, пользуясь графиком?*

На рисунке изображены графики зависимости координаты трех тел от времени:

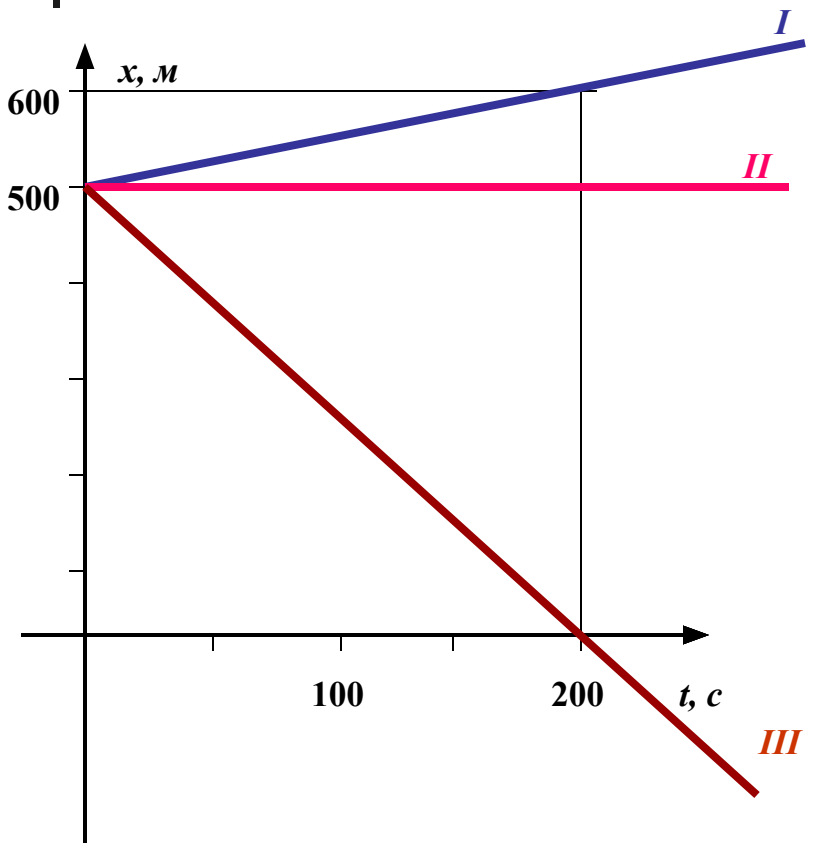

1. Какую информацию о движении каждого тела вы можете извлечь из этих графиков?

2. В чем различие и в чем сходство движения этих тел?

3. Запишите формулой зависимость координаты I и III тел от времени.

Среди графиков найдите те, которые соответствуют равномерному прямолинейному движению:

1.

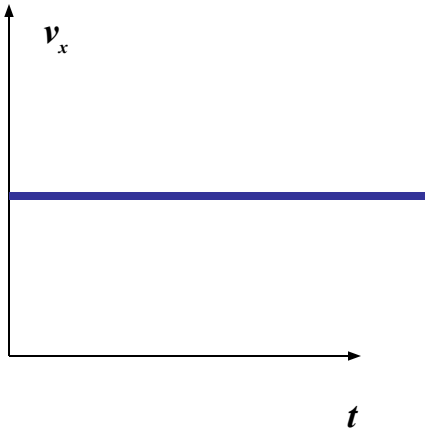

2.

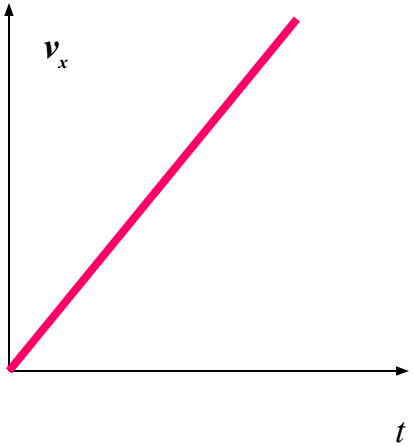

3.

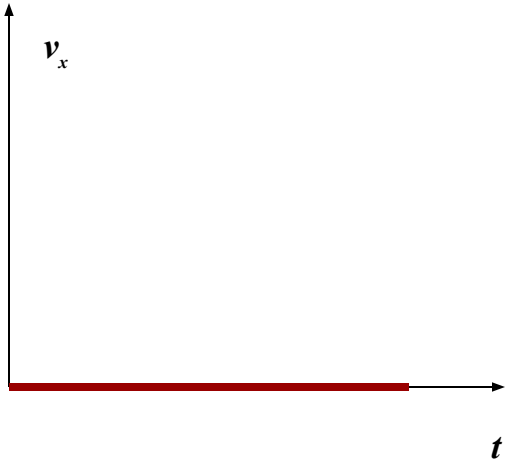

4.

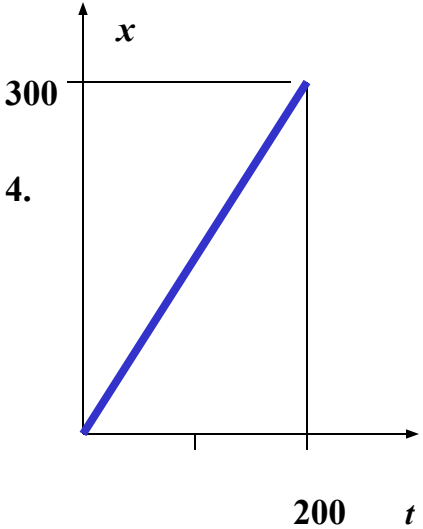

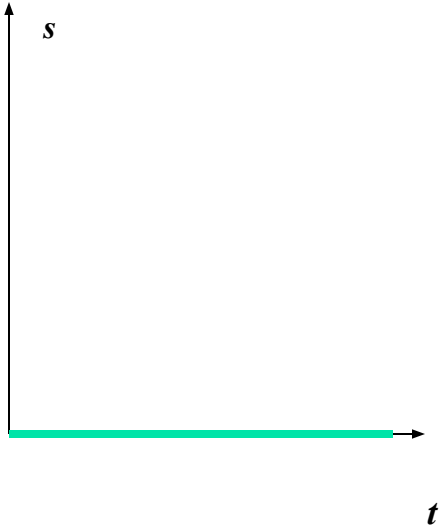

6.

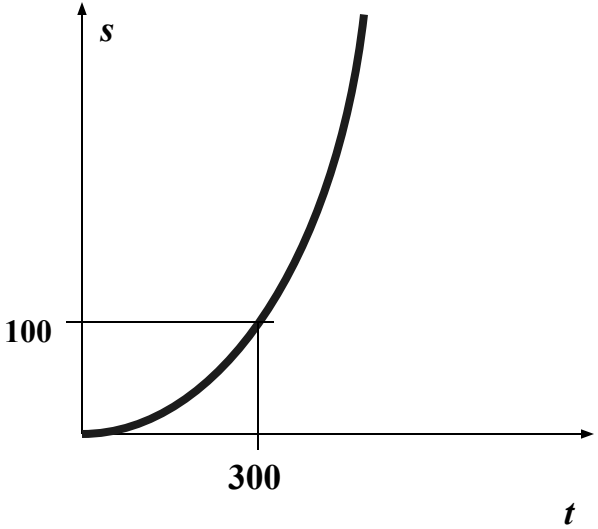

Решите задачу:

Уравнение зависимости координаты x движущегося по прямолинейному участку шоссе автомобиля имеет вид: $x=200-20t$.

1. Изобразите рисунок, поясняющий движение этого тела.
2. Каков вид движения автомобиля?
3. Найдите начальную координату автомобиля.
4. Постройте график зависимости скорости автомобиля от времени и запишите его уравнение.
5. Постройте график зависимости координаты от времени.
6. В какой момент времени координата будет равна 0?

Решение задачи:

1.

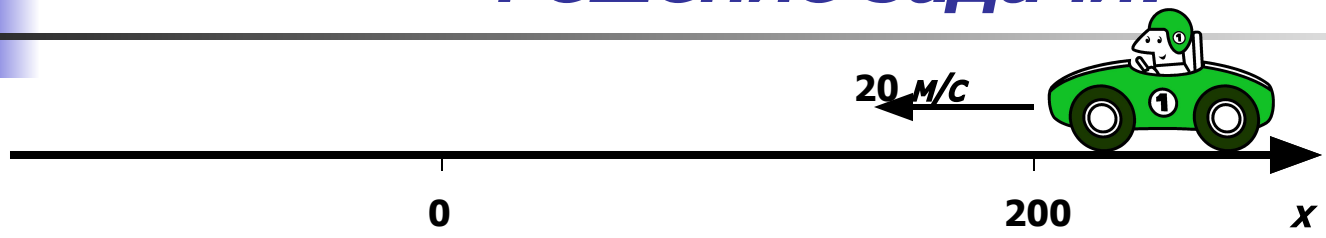

2. *Движение автомобиля является равномерным прямолинейным.*

3. *t=0: x=200-20*0=200 (м)*

4.

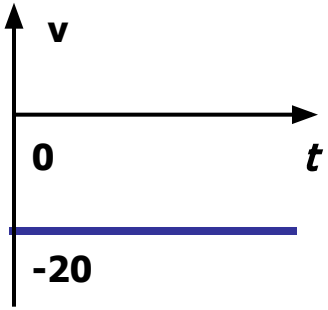

V=-20

5.

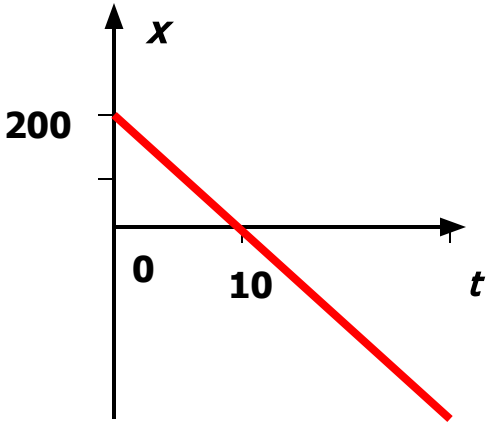

6. *x=0: 200-20t=0; 20t=200; t=10 (с)*

Об авторе:

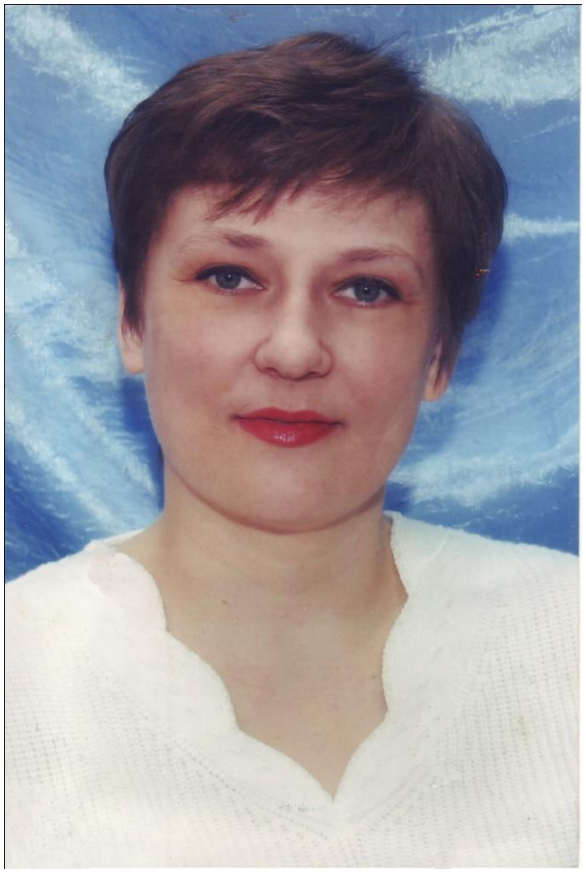

Григорьева Екатерина Владимировна

Учитель математики средней школы № 3 г. Луга Ленинградской обл