Логарифмическая функция

Власенкова О. А. - учитель информатики
Кружкова Н. И. - учитель математики

Природа формулирует свои законы языком математики.

Галилео Галилей

Задачи урока:

- Повторение свойств логарифмической функции.
- Построение графиков логарифмических функций, у которых аргумент является функцией.

1. Какая функция называется логарифмической?
2. Что вы можете сказать про показательную и логарифмическую функции при одном и том же основании?
3. Как расположены графики показательной и логарифмической функции при одном и том же основании?
4. Перечислите свойства логарифмической функции.

Какие из следующих графиков не могут быть графиком $y=\log_a x$?

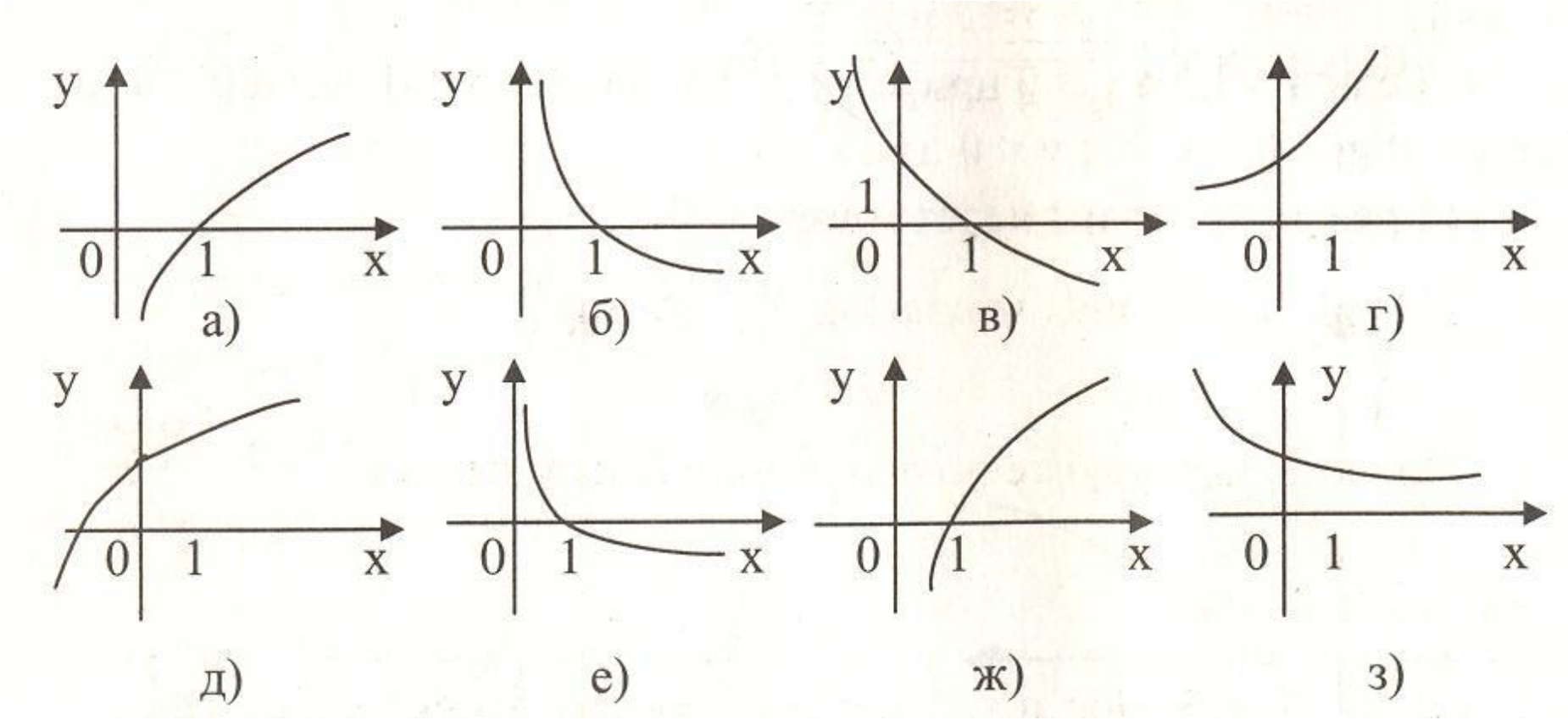

1. Как осуществить ввод формулы в ячейку?
2. При помощи, какой команды меню можно построить график в Excel?
3. Каким образом можно занести формулу в несколько ячеек, т. е. скопировать ее?
4. Из каких шагов состоит процесс создания графика?
5. Как разместить график на отдельном листе?

Проверка домашней работы

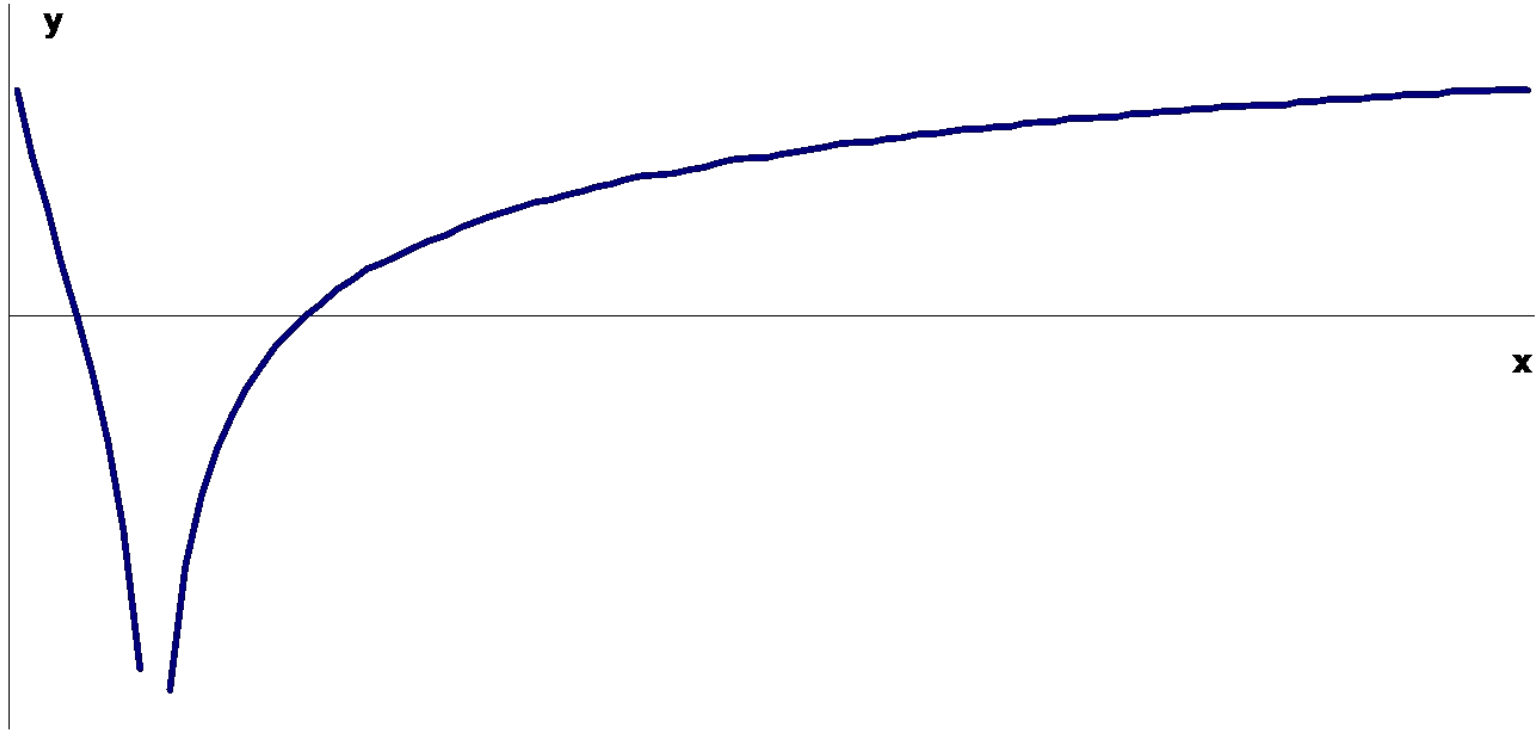

$$y = \log_3 \left| \log_2 x \right|$$

$$D(y) = (0;1) \cup (1;+\infty)$$

Построить графики функций

1. $y = \lg(4 - x^2)$
2. $y = \log_{\frac{1}{2}}(x^2 + 2)$
3. $y = \log_{\frac{\pi}{2}}(x + 2x^2)$
4. $y = \ln(4x + 5 + x^2)$
5. $y = |\lg x| - \lg x$
6. $y = 3^{|\log_3 x|}$
7. $y = \ln\dfrac{x}{1 - x}$
8. $y = \log_2(-x^2 + 2x + 8)$
9. $y = \dfrac{1}{\lg|x|}$
10. $y = \log_3 \log_2 x$