Решение неравенств второй степени с одной переменной

МОУ Большечерниговская СОШ №1
Есенова Комбатай Нуржауганова
учитель математики

Разминка

- 1) Какое неравенство называют неравенством второй степени с одной переменной? (приведите примеры).

- 2) Что нам необходимо учитывать при схематическом изображении графика квадратичной функции?

Журнал «Квант»

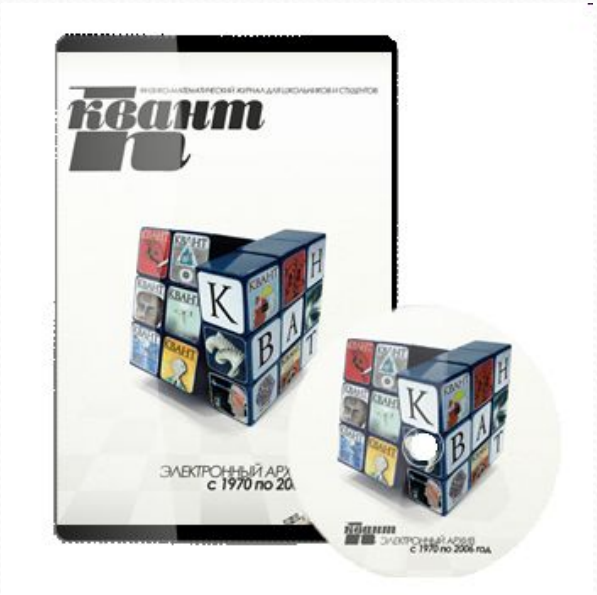

- Какие различные способы решения неравенств второй степени с одной переменной вы знаете?

- $-x^2 + 4x + 12 > 0$

Газета «Семья»
Найдите ошибки!

Задание	Комментарии
1. $(x-15)(x+1)<0$ 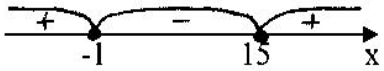 Ответ: [-1;15].	x=-1 и x=15 не входят в множество решений данного неравенства, на координатной прямой изображаются открытыми точками. Верный ответ: (-1;15).
2. $(x+6)(x+2)(x-4)>0$ 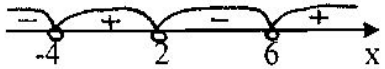 Ответ: (-4;2)U(6;+∞).	Неверно определены нули функции. Нулями данной функции будут x=-6, x=-2 и x=4. Верный ответ: (-6;-2)U(4;+ ∞).
3. $(x+5)/(x-7)\geq 0$ 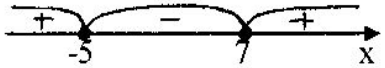 Ответ: (-∞;-5]U[7;+ ∞).	x=7 не входит в область определения функции. Верный ответ: (-∞;-5]U(7;+ ∞).
4. $(x-1)^2/(x-3)(x-4)<0$ 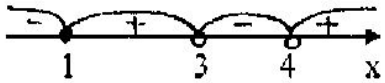 Ответ: (-∞;1]U(3;4).	Допущена ошибка при определении знаков на промежутках. Верный ответ: (3;4).

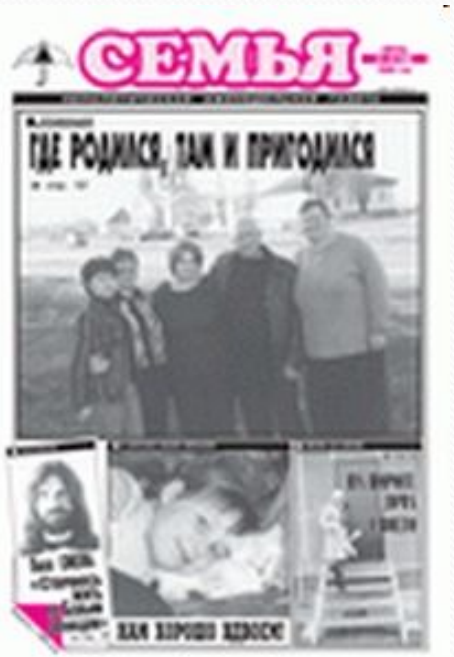

Журнал «Человек и закон»

- записали это число в виде степени и зашифровали ее показатель. Экспертам удалось узнать основание степени. Это число 10

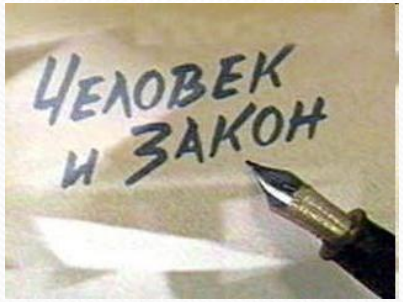

- неравенство $(x + 1)(x - 4) < 0$
- показатель равен сумме всех целых решений этого неравенства.

- 10^6=1000000 руб

Перерыв

- Мы все вместе улыбнемся,
- Подмигнем слегка друг другу,
- Вправо, влево повернемся (повороты влево- вправо)
- И кивнем затем по кругу. (наклоны влево-вправо)
- Все идеи победили,
- Вверх взметнулись наши руки. (поднимают руки вверх-вниз)
- Груз забот с себя стряхнули(встряхнули кистями рук)
- И продолжим путь науки.

Газета «Школьные будни»

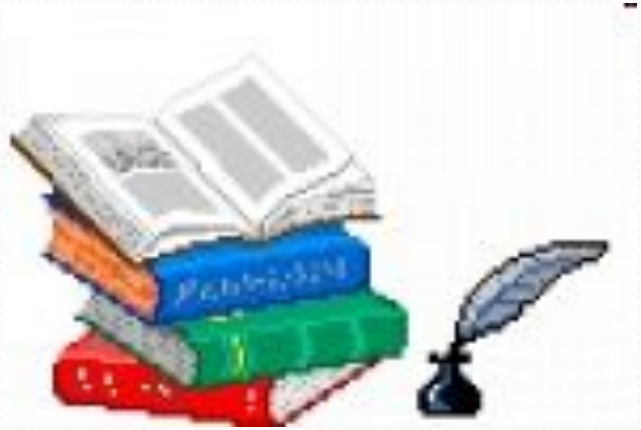

- дата проведения новогоднего бала совпадает с наибольшим целым значением, входящего в область определения функции

$$y=\sqrt{(x-3)^2\,(784-x^2)}$$

28 декабря

Газета «Досуг»

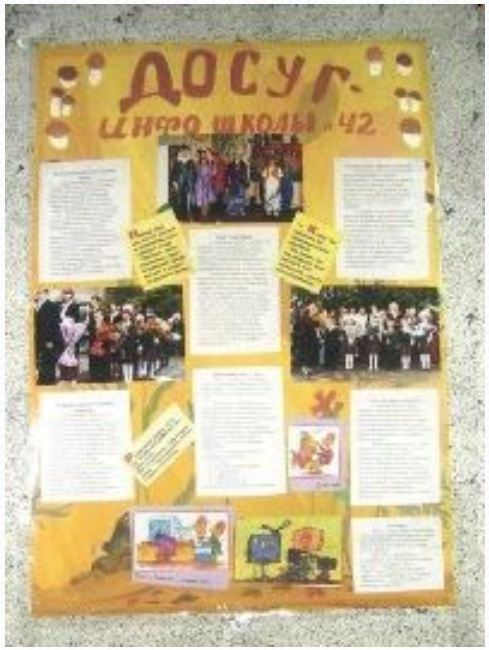

- Читатель считает, что множеством решения неравенства $x^4-5x^2+4<0$ являются промежутки $(-2;-1) \cup (1;2)$.

- Как вы думаете, можно ли опубликовать его письмо?

Журнал «Наука и техника»

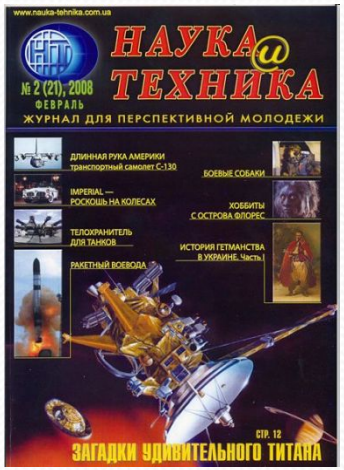

- Температура T (°C) на Луне резко меняется в зависимости от угла x

(в градусах), под которым Солнце видно над горизонтом:

- $T = 110 - 0{,}1\,(80 - x)^2$.
- При каких углах роль плиты действительно может выполнять ближайшая скала? Найдите, например, когда $T > 100$.

Задание на дом.

- №195, 196

Благодарю всех за работу и желаю творческих успехов!