Открытый урок в 7 классе

Алгебра

Тема: «Свойства степени с натуральным показателем»

Учитель Попова Ольга Николаевна

Тема урока: «Свойства степени с натуральным показателем»

Цели урока:

Образовательные: изучение свойств степени с натуральным показателем; совершенствование вычислительных навыков.

Развивающие: развитие математического и общего кругозора, мышления и речи, внимания и памяти; формирование умений применять приемы наблюдения, сравнения, анализа.

Воспитательные: воспитание интереса к математике и ее приложениям, активности, общей культуры.

История создания современной теории степеней

Выполните вычисления. Заполните таблицы буквами, учитывая найденные ответы.

Вариант 1

Н $0{,}4^2 =$ С $(-1{,}5)^2 =$

М $0{,}2^3 =$ Р $-1{,}4^2 =$

О $(-0{,}6)^2 =$ Т $\left(\frac{2}{7}\right)^2 =$

В $(-0{,}1)^3 =$ К $\left(-\frac{1}{2}\right)^4 =$

А $1{,}1^2 =$ Д $\left(-\frac{2}{3}\right)^3 =$

И $(-1{,}2)^2 =$ Е $\left(1\frac{1}{3}\right)^3 =$

2,25	1,44	0,008	0,36	0,16

2,25	$\frac{4}{49}$	$2\frac{10}{27}$	−0,001	1,44	0,16

Вариант 2

−1,96	$2\frac{10}{27}$	0,16	$2\frac{10}{27}$

$-\frac{8}{27}$	$2\frac{10}{27}$	$\frac{1}{16}$	1,21	−1,96	$\frac{4}{49}$

Симон Стевин и Рене Декарт

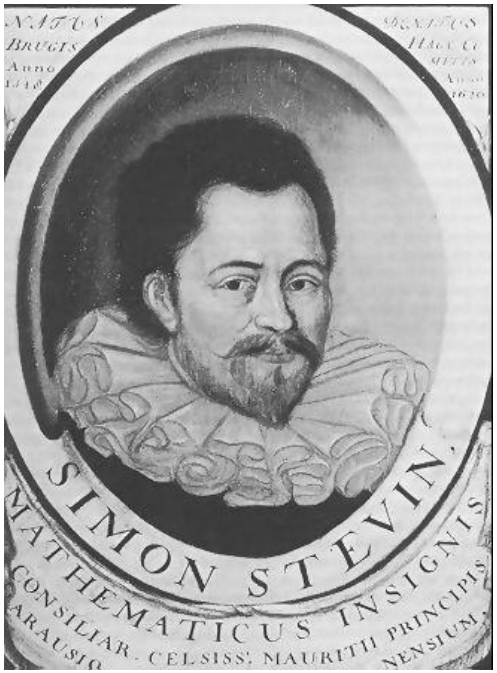

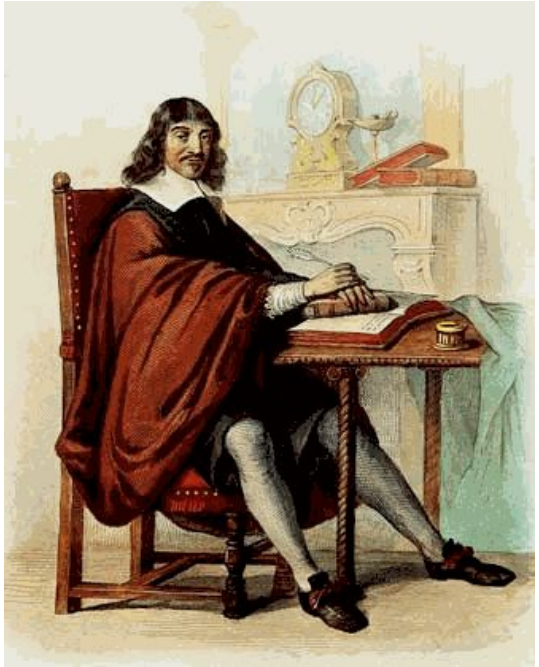

Сравнение выражений

Сравните, не выполняя вычислений.

Найдите верные неравенства. Из соответствующих им букв составьте фамилию архитектора, по проекту которого в 1825 году было построено здание Большого театра в Москве:

Я $(-15)^{10} < 0$

С $(-3{,}2)^{13} > 0$

Б $-4{,}1^{12} < 0$

М $-(-2)^{62} > 0$

О $(-6{,}5)^{4} > (-8{,}4)^{3}$

В $(-3{,}4)^{2} > -3{,}4^{2}$

Д $x^{101} \cdot x^{21} < 0$

Е $\frac{(-15)^{4}}{-15^{4}} < 0$

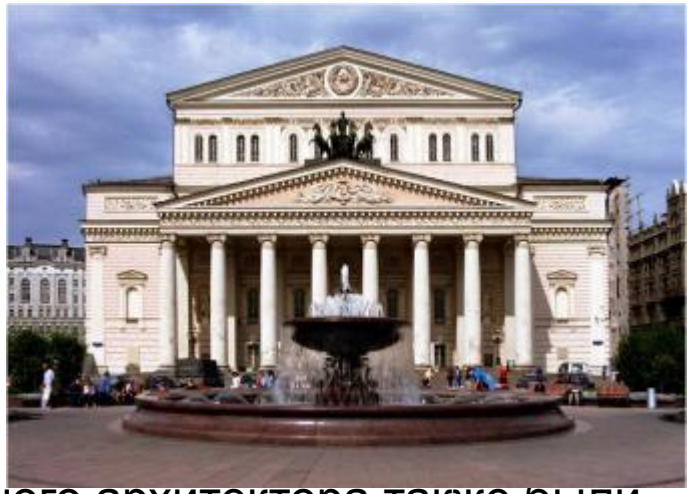

Бове. По проектам этого известного архитектора также были построены здания Манежа и Триумфальные ворота, создан проект Александровского сада.

Большая часть математических утверждений проходит в своем становлении три этапа.

На первом этапе человек в ряде конкретных случаев подмечает одну и ту же закономерность.

На втором этапе он пытается сформулировать подмеченную закономерность в общем виде, т.е. предполагает, что эта закономерность действует не только в рассмотренных случаях, но и во всех других аналогичных случаях.

На третьем этапе он пытается доказать, что закономерность, сформулированная в общем виде, на самом деле верна.

Открытие первое

Пример 1. Вычислить: а) $2^3 \cdot 2^5$; б) $3^1 \cdot 3^4$.

Решение. а) Имеем:

$$2^3 \cdot 2^5 = (2 \cdot 2 \cdot 2) \cdot (2 \cdot 2 \cdot 2 \cdot 2 \cdot 2) =$$

$$= \underbrace{2 \cdot 2 \cdot 2}_{\text{3 множителя}} \cdot \underbrace{2 \cdot 2 \cdot 2 \cdot 2 \cdot 2}_{\text{5 множителей}} = \underbrace{2 \cdot 2 \cdot 2 \cdot 2 \cdot 2 \cdot 2 \cdot 2 \cdot 2}_{\text{8 множителей}} = 2^8 = 256$$

б) $$3^1 \cdot 3^4 = 3 \cdot (3 \cdot 3 \cdot 3 \cdot 3) = \underbrace{3}_{\text{1 множитель}} \cdot \underbrace{3 \cdot 3 \cdot 3 \cdot 3}_{\text{4 множителя}} = 3^5 = 243$$

Открытие второе

Пример 2. Вычислить: а) $2^6 : 2^4$; б) $3^8 : 3^5$.

Решение. а) Запишем частное в виде дроби и сократим ее:

$$2^6 : 2^4 = \frac{2^6}{2^4} = \frac{(2\cdot2\cdot2\cdot2)\cdot2\cdot2}{(2\cdot2\cdot2\cdot2)} = 2\cdot2 = 2^2 = 4.$$

б) $3^8 : 3^5 = \dfrac{(3\cdot3\cdot3\cdot3\cdot3)\cdot3\cdot3\cdot3}{(3\cdot3\cdot3\cdot3\cdot3)} = 3\cdot3\cdot3 = 3^3 = 27.$

Открытие третье

Пример 3. Вычислить: а) $(2^5)^2$; б) $(3^2)^3$.

Решение. а) Имеем:

$$(2^5)^2 = 2^5 \cdot 2^5 = 2^{5+5} = 2^{10} = 1024$$

б) $(3^2)^3 = 3^2 \cdot 3^2 \cdot 3^2 = 3^{2+2+2} = 3^6 = 729$

Запомните

Правило 1. *При умножении степеней с одинаковыми основаниями показатели складываются, а основание остается неизменным.*

Правило 2. *При делении степеней с одинаковыми основаниями показатели вычитаются, а основание остается неизменным.*

Правило 3. *При возведении степени в степень показатели перемножаются, а основание остается неизменным.*

Свойства степеней

$$a^n \cdot a^k = a^{n+k};$$

$$a^n : a^k = a^{n-k}, \text{где} \quad n > k, a \neq 0;$$

$$\left(a^n\right)^k = a^{nk};$$

$$a^n b^n = (ab)^n;$$

$$\frac{a^n}{b^n} = \left(\frac{a}{b}\right)^n, \text{где} \quad b \neq 0.$$

Высказывания Козьмы Пруткова

Выполните преобразования. Используя найденные ответы, запишите в таблицах два высказывания Козьмы Пруткова:

будь	$x^5 \cdot x^2 =$	потерявши	$x^0 \cdot x^2 \cdot x^3 : x^5 =$
быть	$x^3 \cdot x =$	храним	$x^3 \cdot x^4 \cdot x^5 : x^{14} =$
что	$x^2 \cdot x^3 \cdot x^4 =$	счастливым	$\dfrac{x \cdot x^5}{x^4 : x} =$
не	$x \cdot x^4 \cdot x^5 =$		
им	$x^{10} : x^8 =$		
хочешь	$x^7 : x^6 =$		
плачем	$x^{12} : x =$		
имеем	$x^2 : x^3 =$		

x^9	$\frac{1}{x}$	x^{10}	$\frac{1}{x^2}$	1	x^{11}

x	x^4	x^3	x^7	x^2

Самопроверка

x^9	$\frac{1}{x}$	x^{10}	$\frac{1}{x^2}$	1	x^{11}
что	имеем	не	храним	потерявши	плачем

Что имеем не храним, потерявши плачем.

x	x^4	x^3	x^7	x^2
хочешь	быть	счастливым	будь	им

Хочешь быть счастливым - будь им.

Магический квадрат

Заполните свободные клетки квадрата так, чтобы произведение выражений каждого столбца, каждой строки и диагонали равнялось x^{12}:

x^2		x^3
	x^4	

Такой квадрат называется **магическим**

Значения числовых выражений

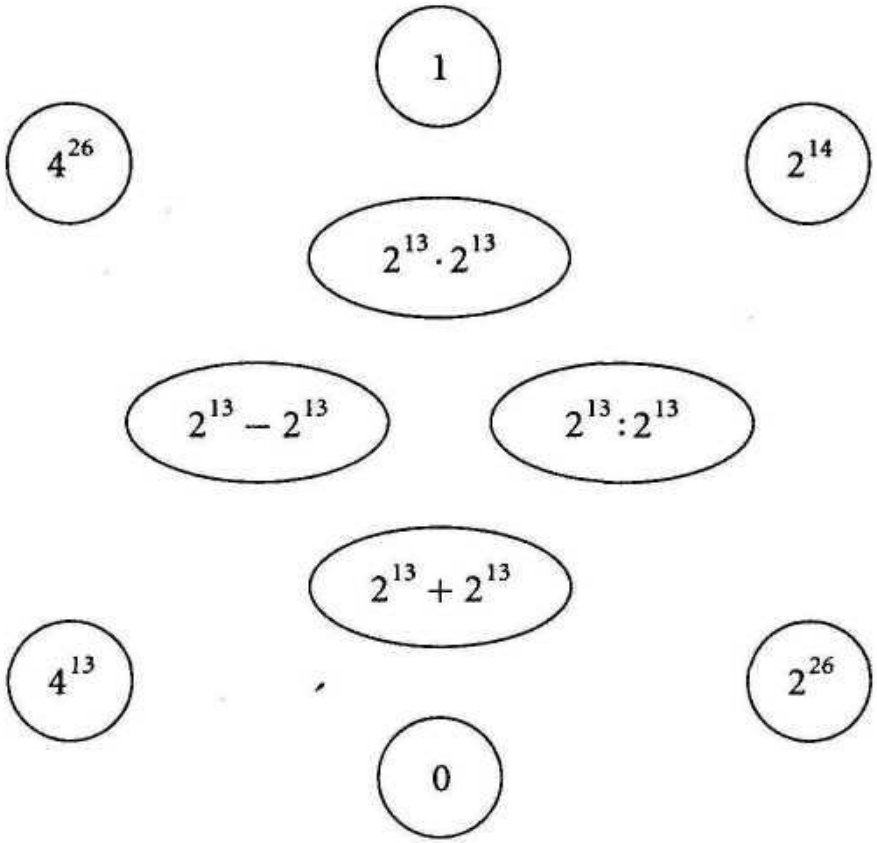

Найдите в кружках значения числовых выражений, записанных в овалах. Соедините их линиями.

Самопроверка

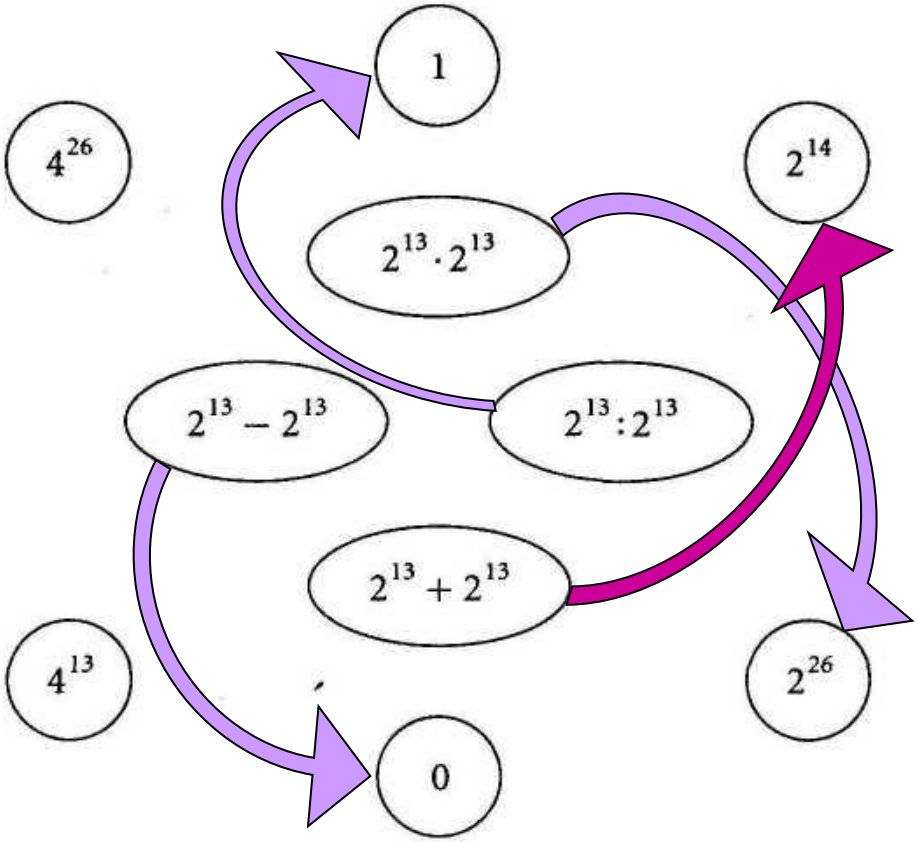

Домашнее задание

- опорный конспект
- §17, правила
- №566(в, г), №579, №593
- опережающее задание: составить тематический сборник (по желанию)

Дострой прямоугольник

Заштрихованный квадрат изображает записанное в нем число. Дочертите прямоугольник, который будет изображать указанное под ним число:

1) 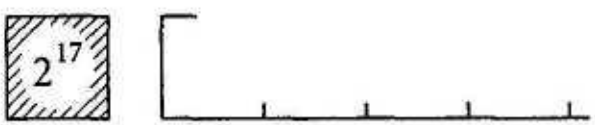

$2^{18} = 2^{17} \cdot$ _____

2) 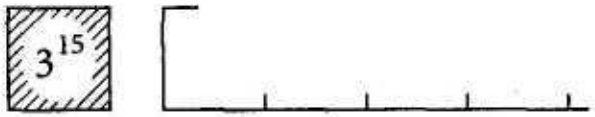

$3^{16} = 3^{15} \cdot$ _____

3) 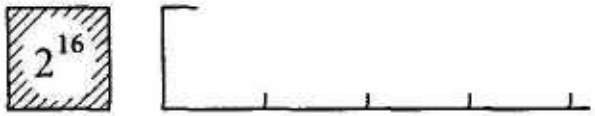

$2^{18} =$ _____

4) 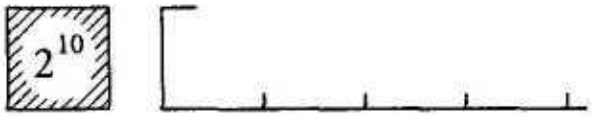

$4^{6} =$ _____

Какое число изображает круг?

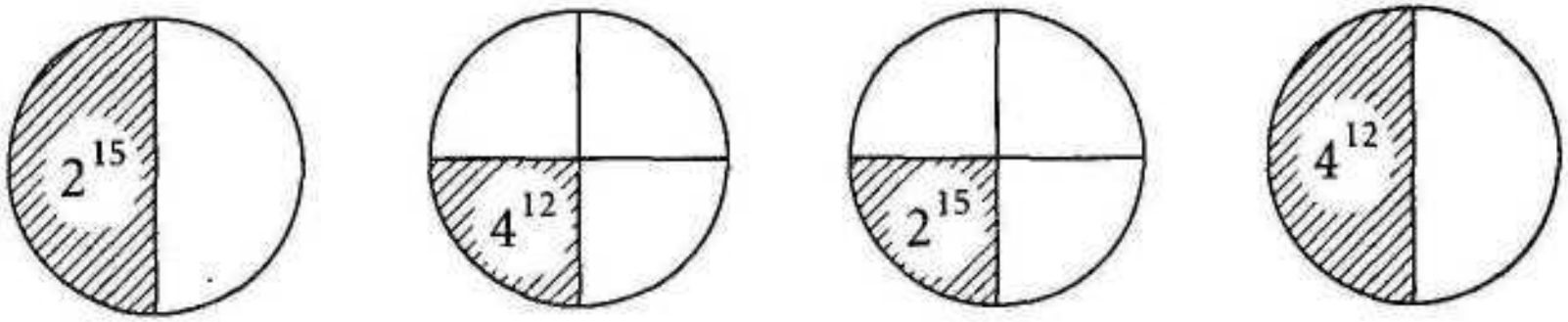

Узнайте, какое число изображает круг, если заштрихованная часть изображает указанное число. Ответ запишите в виде степени.