Богданова Ольга Николаевна, учитель математики МКОУ "Овечкинская СОШ Завьяловского района"

ОГЭ – 9 класс

УМК - любой

Тест по математике (первая часть ОГЭ – 9)

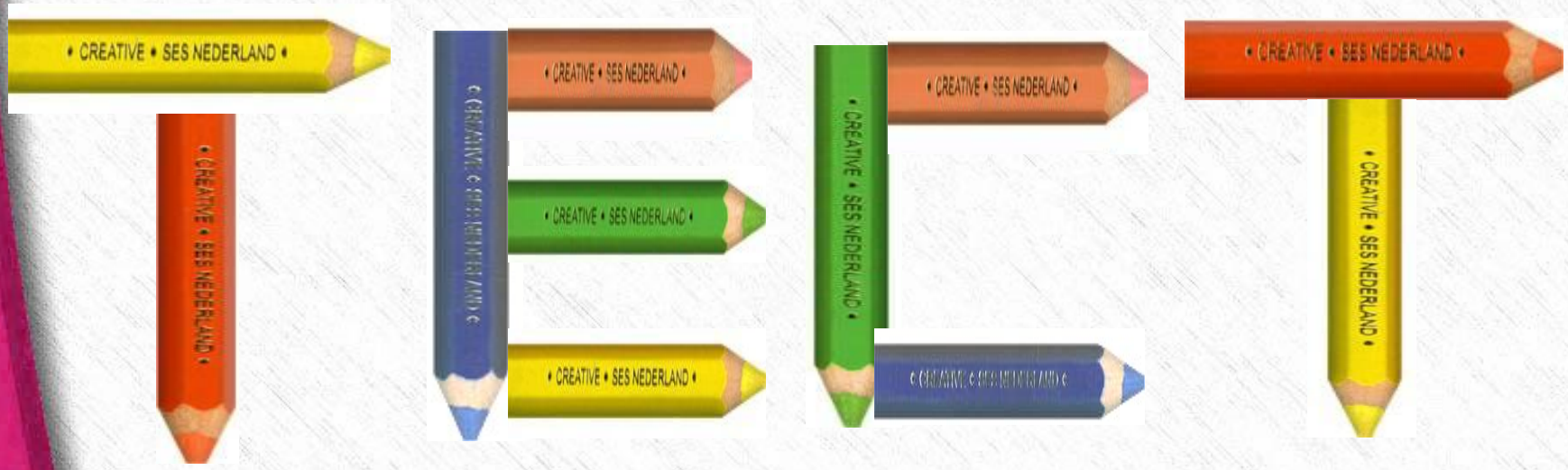

Разработала: Богданова Ольга Николаевна, учитель математики

Тест состоит из 20 заданий первой части КИМ ОГЭ – 9: модуль «Алгебра» - 8 заданий, модуль «Геометрия» – 5 заданий, модуль «Реальная математика» - 7 заданий.

МОДУЛЬ «Алгебра»

МОДУЛЬ «Геометрия»

МОДУЛЬ «Реальная математика»

Источники

МОДУЛЬ «Алгебра»

1.

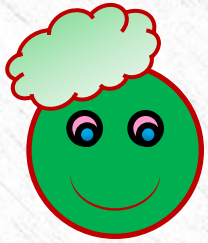

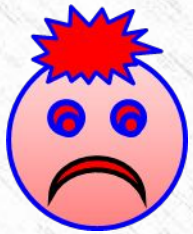

Найдите значение выражения: $-\frac{15}{32}+0,7$

1 1,16875

2 0,23125

3 0,46875

2.

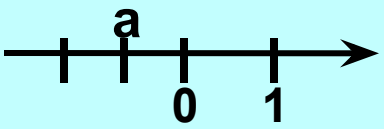

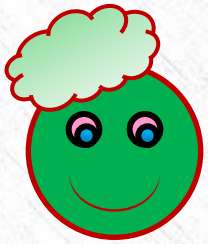

На координатной прямой отмечено число *а*
Какое из следующих утверждений верно?

1 $a + 1 > 0$

2 $a - 1 > 0$

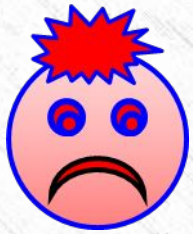

3 $2 - a < 0$

3.

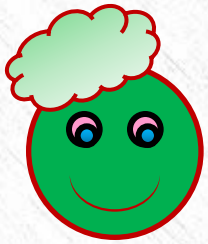

Какое из чисел является рациональным?

1) $\frac{\sqrt{6}\cdot\sqrt{10}}{\sqrt{15}}$; 2) $\frac{\sqrt{6}\cdot\sqrt{10}}{\sqrt{12}}$; 3) $\frac{\sqrt{6}\cdot\sqrt{12}}{\sqrt{3}}$

1

2

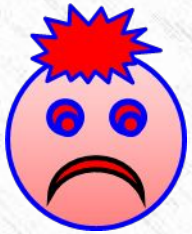

3

2

1

3

4.

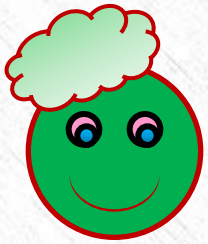

Решите уравнение: $x \cdot (x - 7) = 8$

1 $x = 1;\ x = 8$

2 $x = -1;\ x = -8$

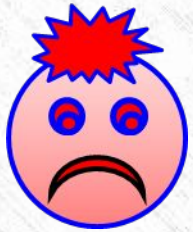

3 $x = -1;\ x = 8$

5.

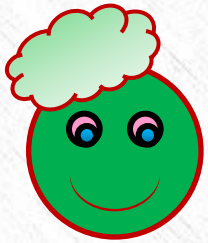

График какой из приведенных ниже функций изображен на рисунке?

1

$$y = -\frac{3}{x}$$

2

$$y = \frac{3}{x}$$

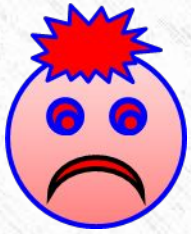

3

$$y = -\frac{1}{3x}$$

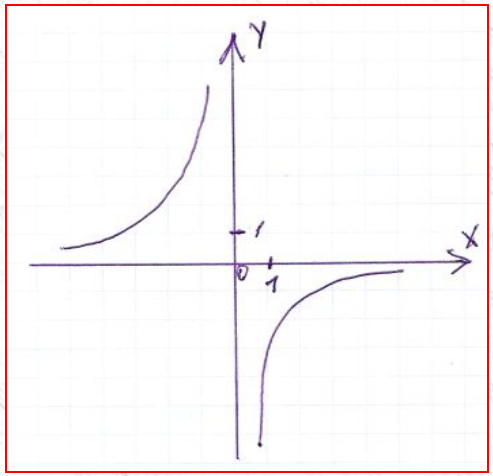

6.

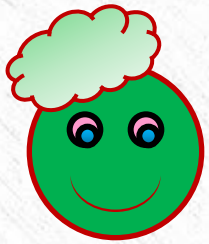

Дана геометрическая прогрессия: 128; -64; 32; …. Найдите сумму ее первых шести членов с нечетными номерами.

1 17,075

2 - 170,75

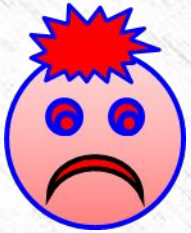

3 170,625

7.

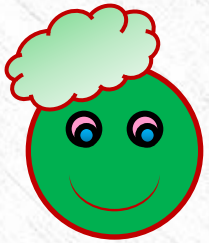

Упростите выражение и найдите его значение при $x=\sqrt{2}, y=\sqrt{8}$, если $\left(\frac{x}{y}+\frac{y}{x}+2\right)\cdot\frac{1}{(x+y)^2}$

1 2,5

2 0,25

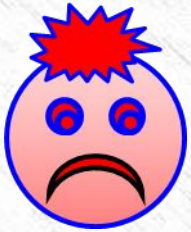

3 0,5

8.

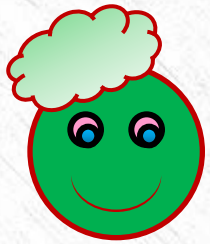

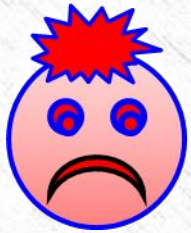

Решите систему неравенств $\begin{cases} x - 6 > 2 \\ -4x + 17 \le 0 \end{cases}$

Какая из записей является его решением?

1) $(4{,}25;8]$ 2) $(8;+\infty)$ 3) $[4{,}25;8)$

1

2

3

1

3

2

МОДУЛЬ «Геометрия»

9.

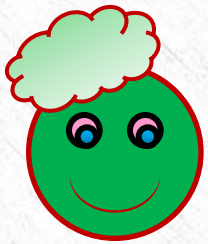

О – центр окружности, С – середина АВ, угол ОВА равен 36 градусов. Найдите угол DEB.

1 36

2 54

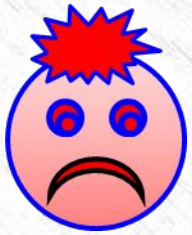

3 27

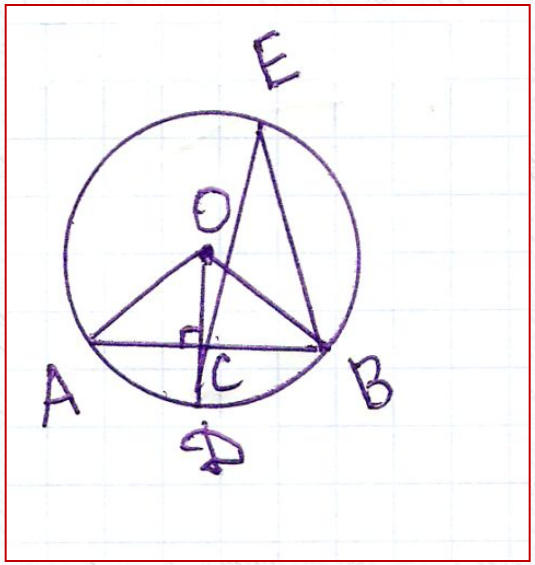

10.

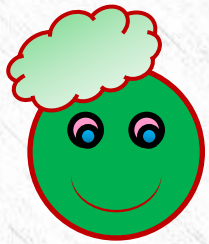

В прямоугольной трапеции основания равны 13 и 22, а большая боковая сторона равна 15. Найдите меньшую боковую сторону.

1 13

2 15

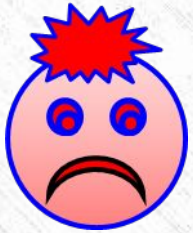

3 12

11.

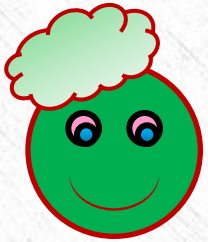

В равнобедренном треугольнике один из углов равен 120 градусов. Высота, опущенная из тупого угла равна 8 см. Найдите длину боковой стороны.

1 8

2 16

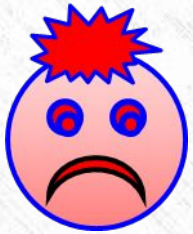

3 32

12.

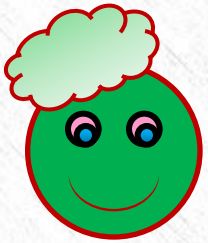

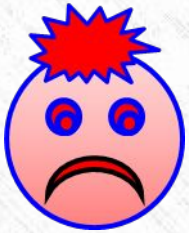

Какой угол описывает минутная стрелка за 10 минут?

1 30

2 60

3 45

13.

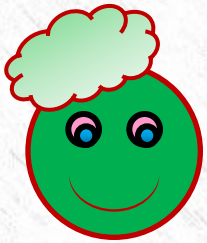

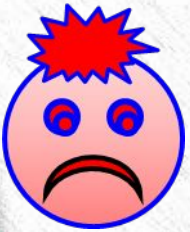

Укажите номера верных утверждений:
1) Площадь прямоугольника равна произведению двух его сторон.
2) Отношение площадей подобных фигур равно коэффициенту подобия.
3) Любые два прямоугольных треугольника подобны.

1

2

3

1

1; 2

3

МОДУЛЬ
«Реальная математика»

14.

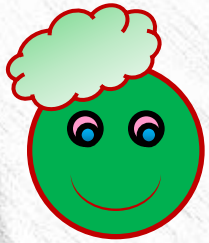

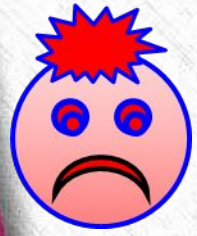

Ученики 8 класса выполняли тест по математике. В таблице приведена шкала перевода тестовых баллов, набранных за это тестирование в школьную оценку. Какую оценку получит Петя, если он набрал 13 баллов?

Тестовый балл	**менее 5**	**5-9**	**10 -12**	**13 - 15**
Школьная оценка	2	3	4	5

1 2

2 3

3 1

15.

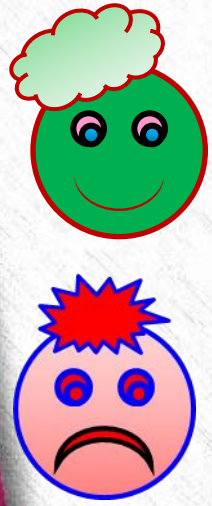

На графике показан процесс разогрева двигателя легкового автомобиля. На оси абсцисс откладывается время в минутах, прошедшее от запуска двигателя, на оси ординат — температура двигателя в градусах Цельсия. Определите по графику, сколько минут двигатель нагревался до температуры 60°C

1

2

3

5

6

4

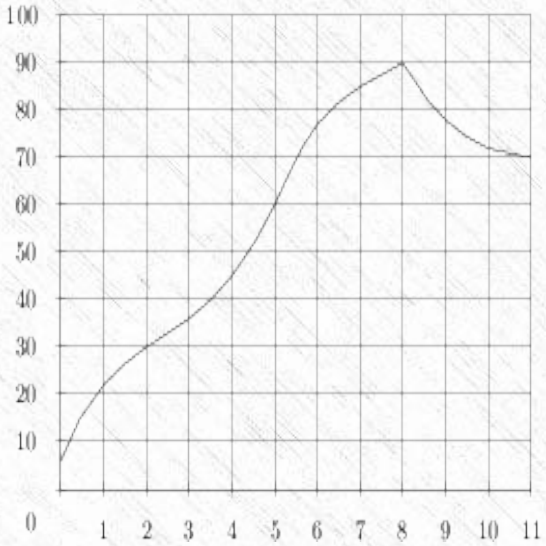

16.

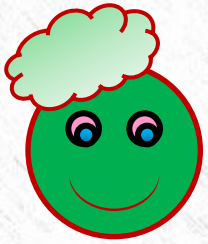

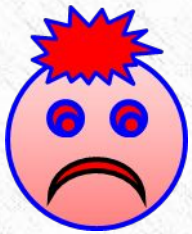

Телевизор на распродаже уценили на 40%, при этом он стал стоить 1200р. Сколько рублей стоил товар до распродажи?

1 2000

2 3200

3 3000

17.

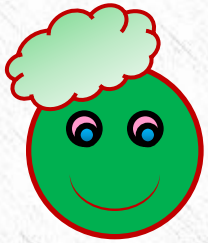

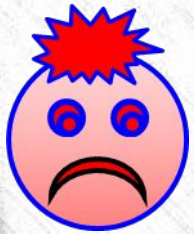

Человек ростом 1,7м стоит на некотором расстоянии от столба , на котором висит фонарь на высоте 5,1м, при этом длина его тени 10м. Найдите расстояние от человека до фонаря (в метрах).

1 16

2 18

3 20

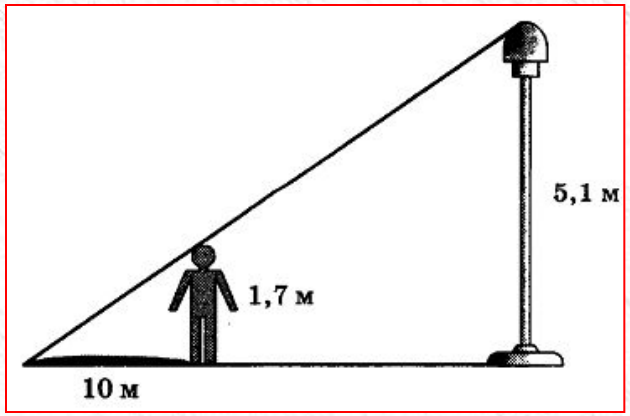

18.

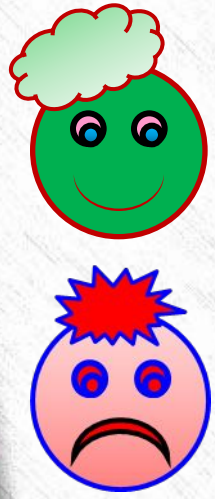

На круговой диаграмме представлено содержание различных питательных веществ в некотором продукте. Каких веществ содержится в этом продукте больше всего?

1) белков 2) жиров 3) углеводов 4) прочих

1

2

3

2

1

3

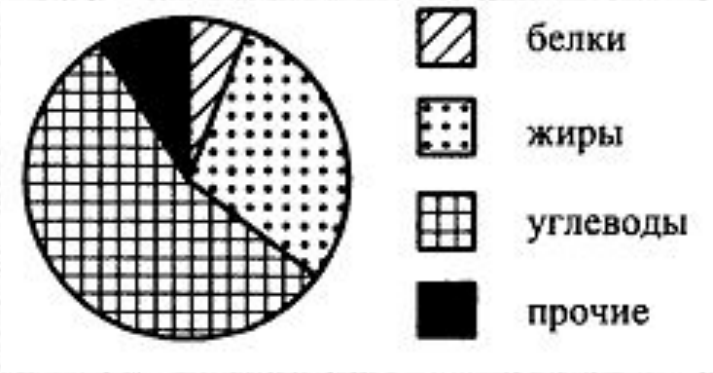

19.

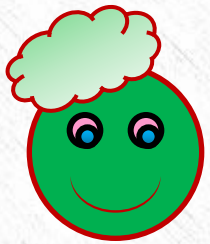

В лыжных гонках участвуют 7 спортсменов из России, 1 спортсмен из Швеции и 2 спортсмена из Норвегии. Порядок, в котором спортсмены стартуют, определяется жребием. Найдите вероятность того, что спортсмен из Швеции будет стартовать последним?

1 0,7

2 0,1

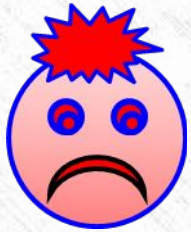

3 0,2

20.

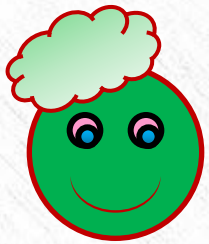

Зная длину своего шага, человек может приближённо посчитать пройденное им расстояние *S* по формуле *S=nl*, где *n*-число шагов, *l*-длина шага. Какое расстояние прошёл человек, если *l=60см*, *n=1300?* Ответ выразите в километрах.

1 78

2 0,78

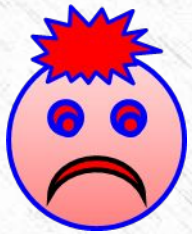

3 7,8

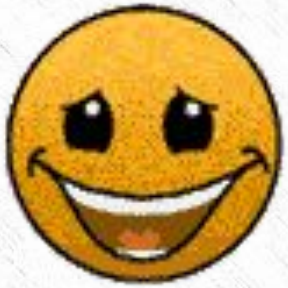

Молодец !

Удачи на ОГЭ!

Источники

1. Создание тестов в Power Point.
http http://http://uchhttp://uch-http://uch-posobiehttp://uch-posobie.http://uch-posobie.ruhttp://uch-posobie.ru/http://uch-posobie.ru/sozdaniehttp://uch-posobie.ru/sozdanie-http://uch-posobie.ru/sozdanie-komphttp://uch-posobie.ru/sozdanie-komp-http://uch-posobie.ru/sozdanie-komp-yuternyhhttp://uch-posobie.ru/sozdanie-komp-yuternyh-http://uch-posobie.ru/sozdanie-komp-yuternyh-testovhttp://uch-posobie.ru/sozdanie-komp-yuternyh-testov/http://uch-posobie.ru/sozdanie-komp-yuternyh-testov/sozdaniehttp://uch-posobie.ru/sozdanie-komp-yuternyh-testov/sozdanie-http://uch-posobie.ru/sozdanie-komp-yuternyh-testov/sozdanie-testahttp://uch-posobie.ru/sozdanie-komp-yuternyh-testov/sozdanie-testa-http://uch-posobie.ru/sozdanie-komp-yuternyh-testov/sozdanie-testa-dlyahttp://uch-posobie.ru/sozdanie-komp-yuternyh-testov/sozdanie-testa-dlya-http://uch-posobie.ru/sozdanie-komp-yuternyh-testov/sozdani