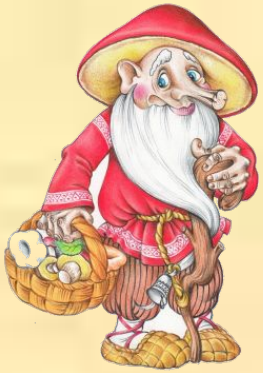
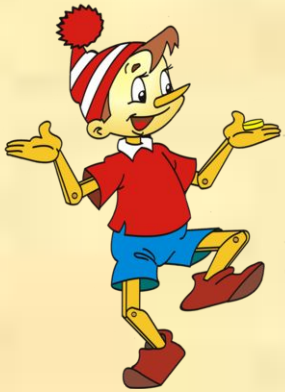
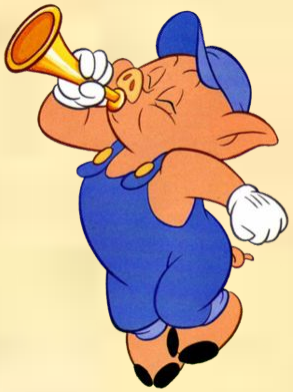

Внеклассное мероприятие
«Тропа семи испытаний»

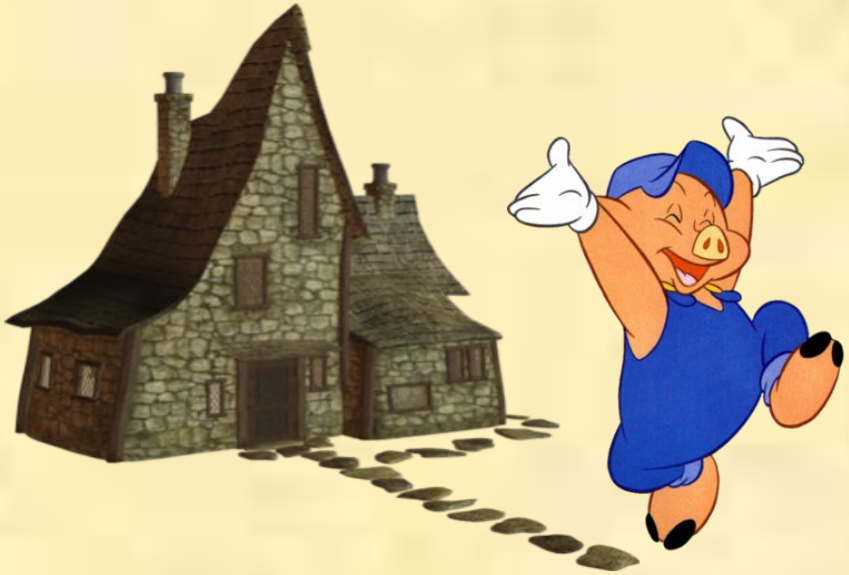

Подготовила:
учитель математики
Гомонова Галина Васильевна
ГБОУ СОШ п. Масленниково
Хворостянского района
Самарской области

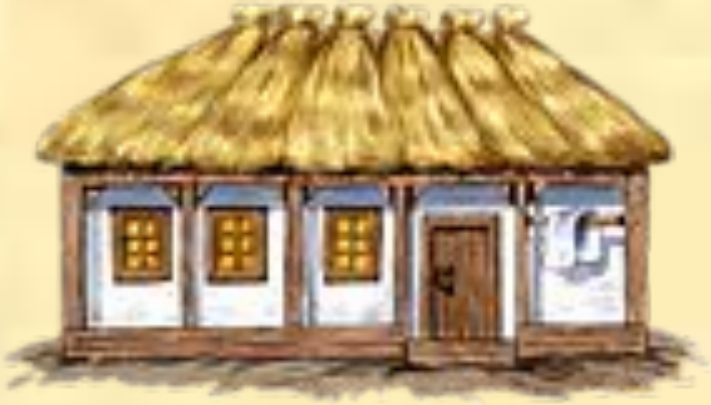

Харчевня «Три поросёнка»

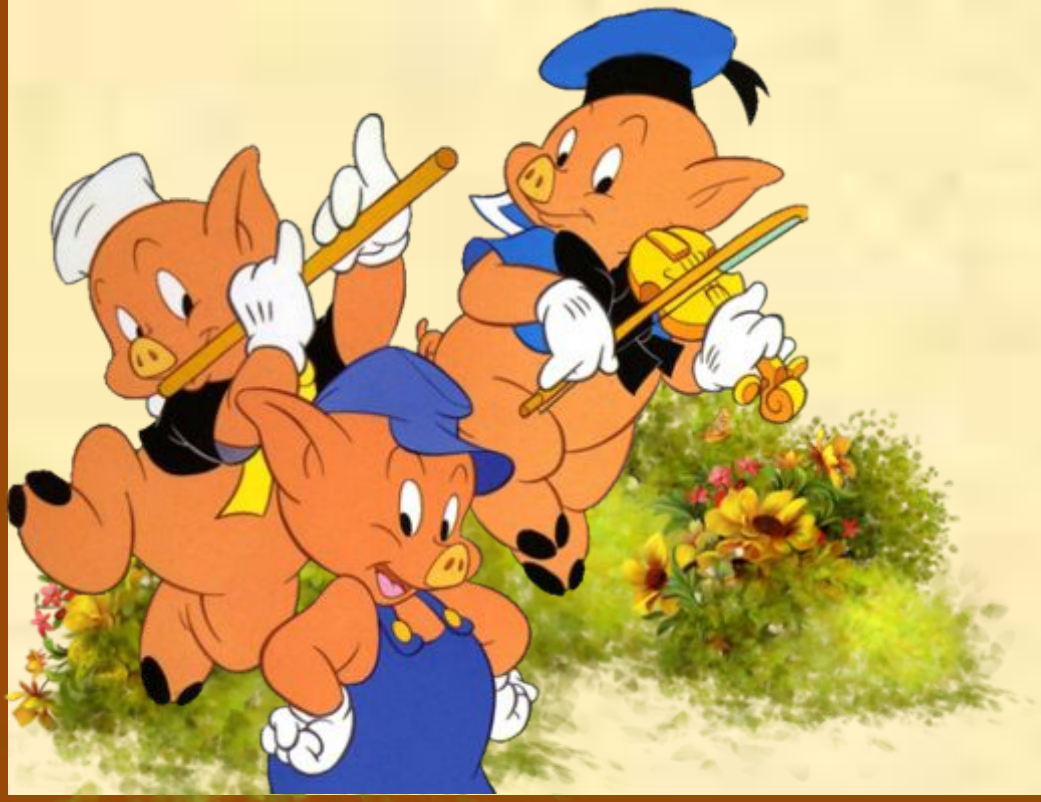

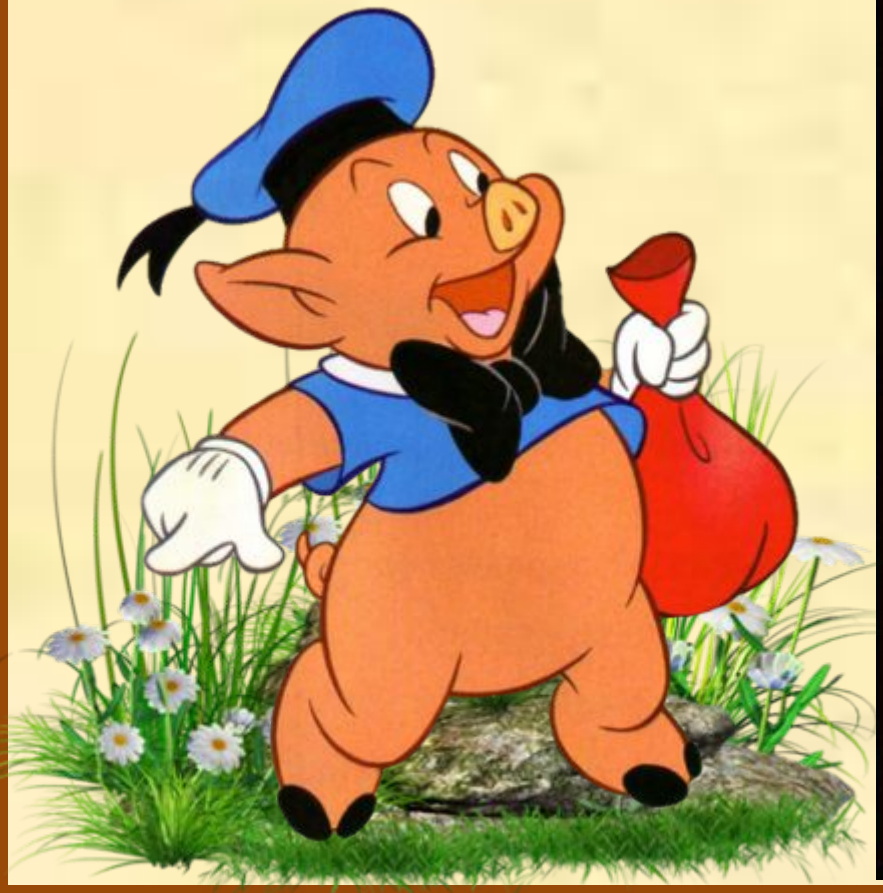

Меню

Салаты
закуска грибная

Первые блюда
суп из математических смекалок

Вторые блюда
гарнир – кроссворд «И в шутку, и всерьёз»

Повара: три поросёнка

Закуска «Грибная»

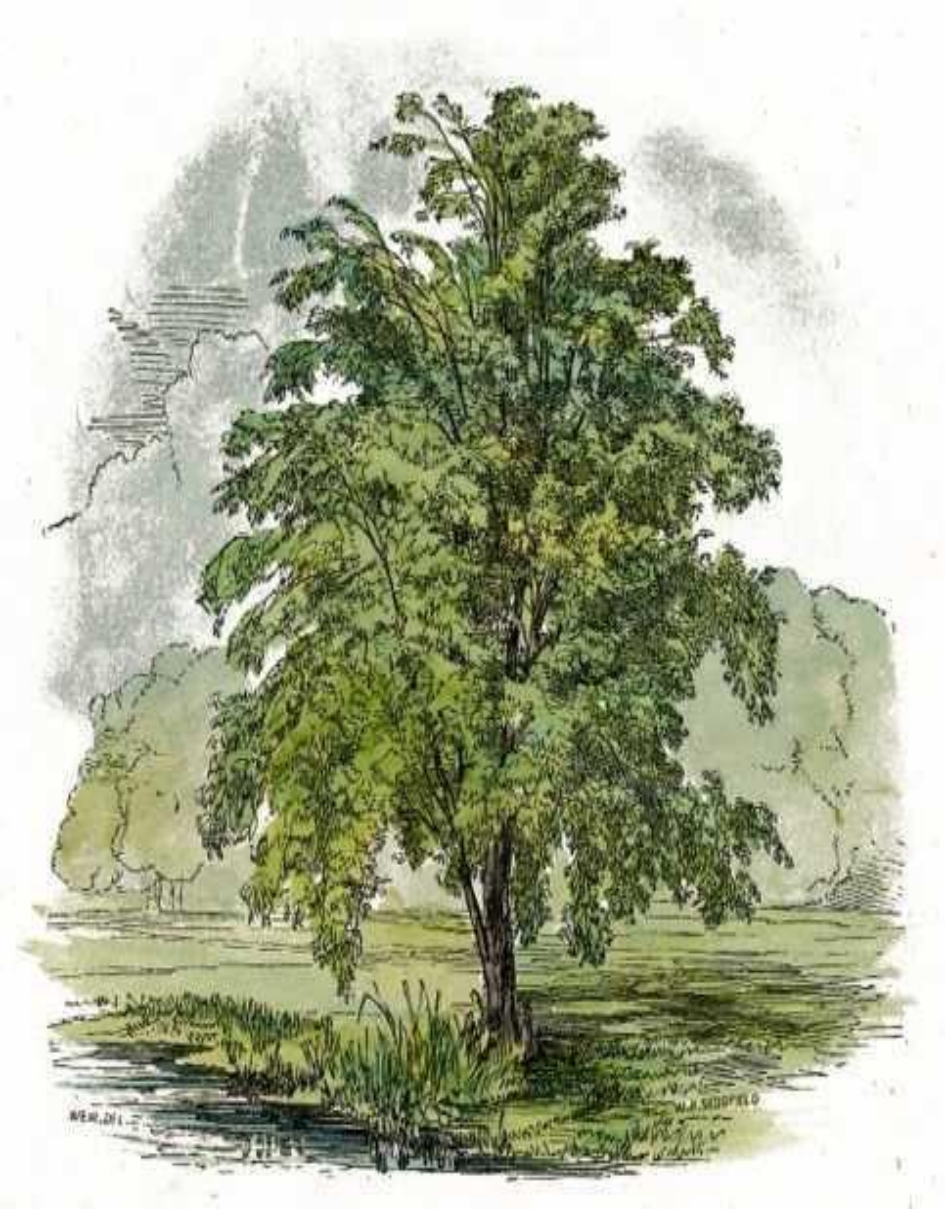

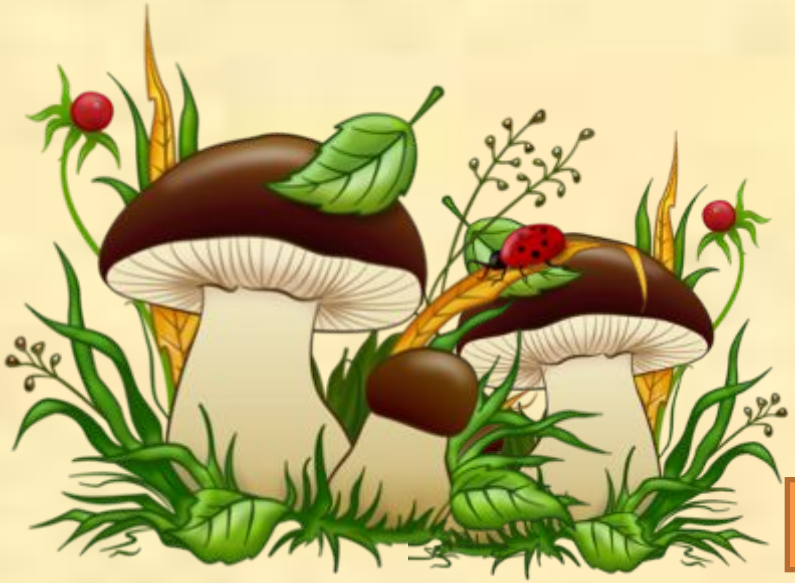

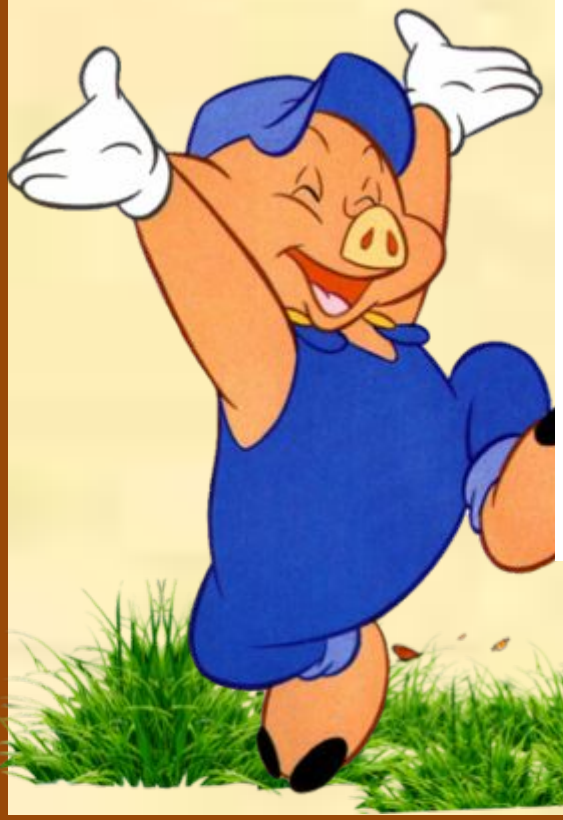

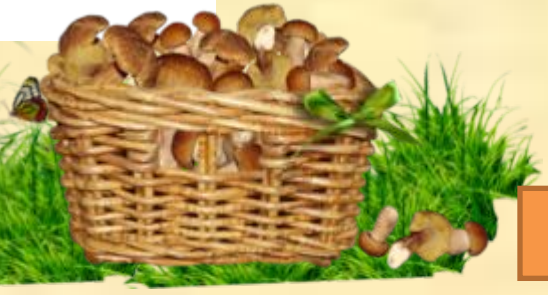

Где берёзки да дубы
Летом выросли грибы.
Тут - волнушки и опята,
Там - лисички и маслята.
Под сосной - боровики,
Так им рады грибники!

Суп из математических смекалок

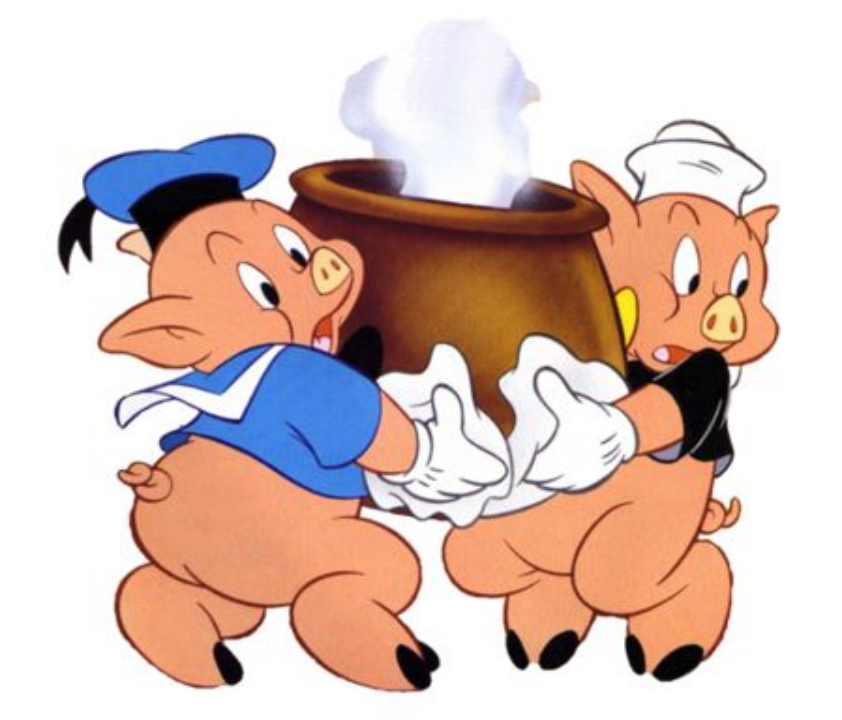

На улице в 11 часов вечера идет дождь. Можно ли утверждать, что через 72 часа будет солнечная погода?

Суп из математических смекалок

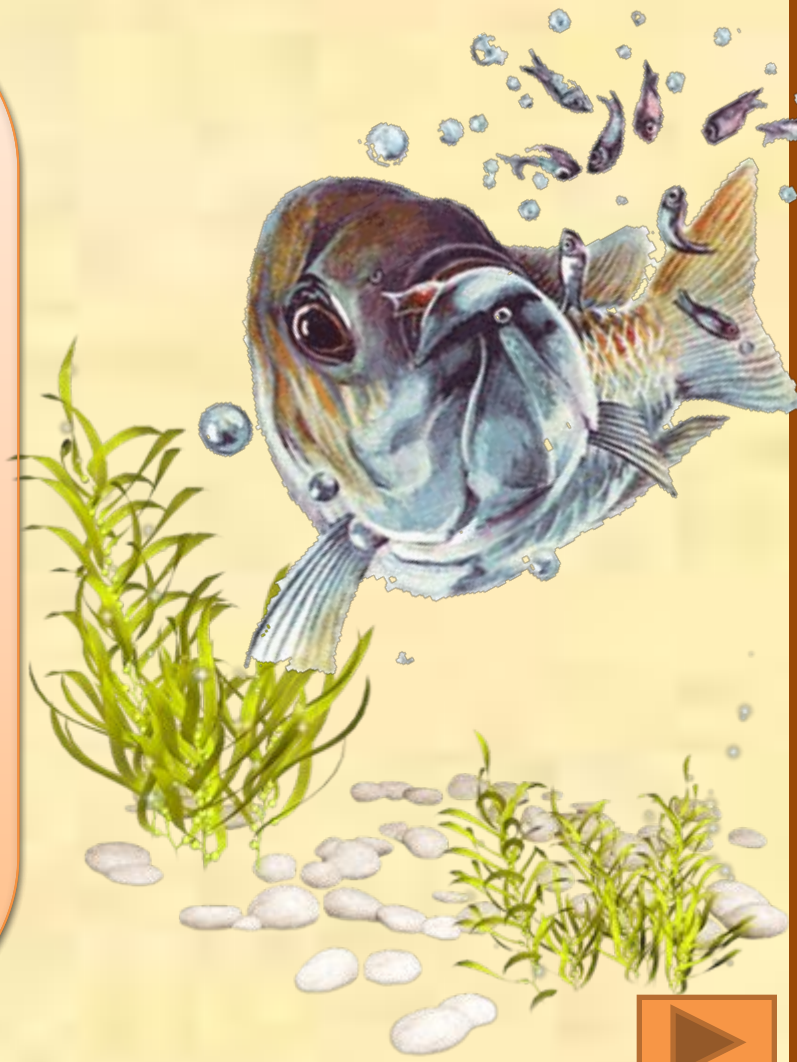

В харчевню пришли 11 человек и потребовали подать им по рыбине. К сожалению, у хозяина оказалось всего 3 небольшие рыбины. Тем не менее, хозяин не желал упустить случая поживиться: имея в своем распоряжении три рыбы, он обещал гостям подать на стол 11. Гости заинтересовались этим и даже согласились уплатить деньги вперед. Как хозяин харчевни исполнил своё обещание?

Суп из математических смекалок

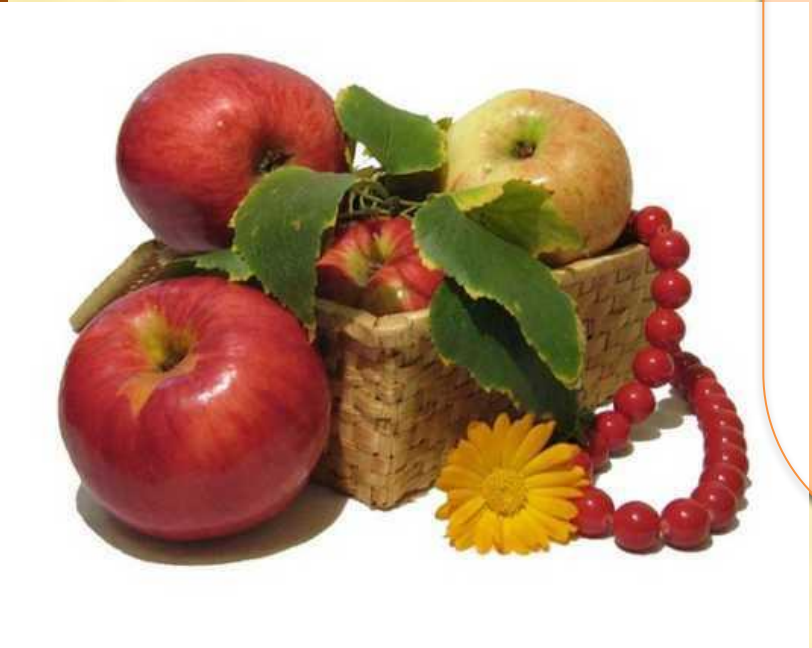

В корзине лежат четыре яблока. Можно ли эти яблоки поделить поровну между четырьмя братьями так, чтобы в корзине осталось одно яблоко? Резать яблоки не разрешается.

Гарнир-кроссворд «И в шутку, и всерьёз»

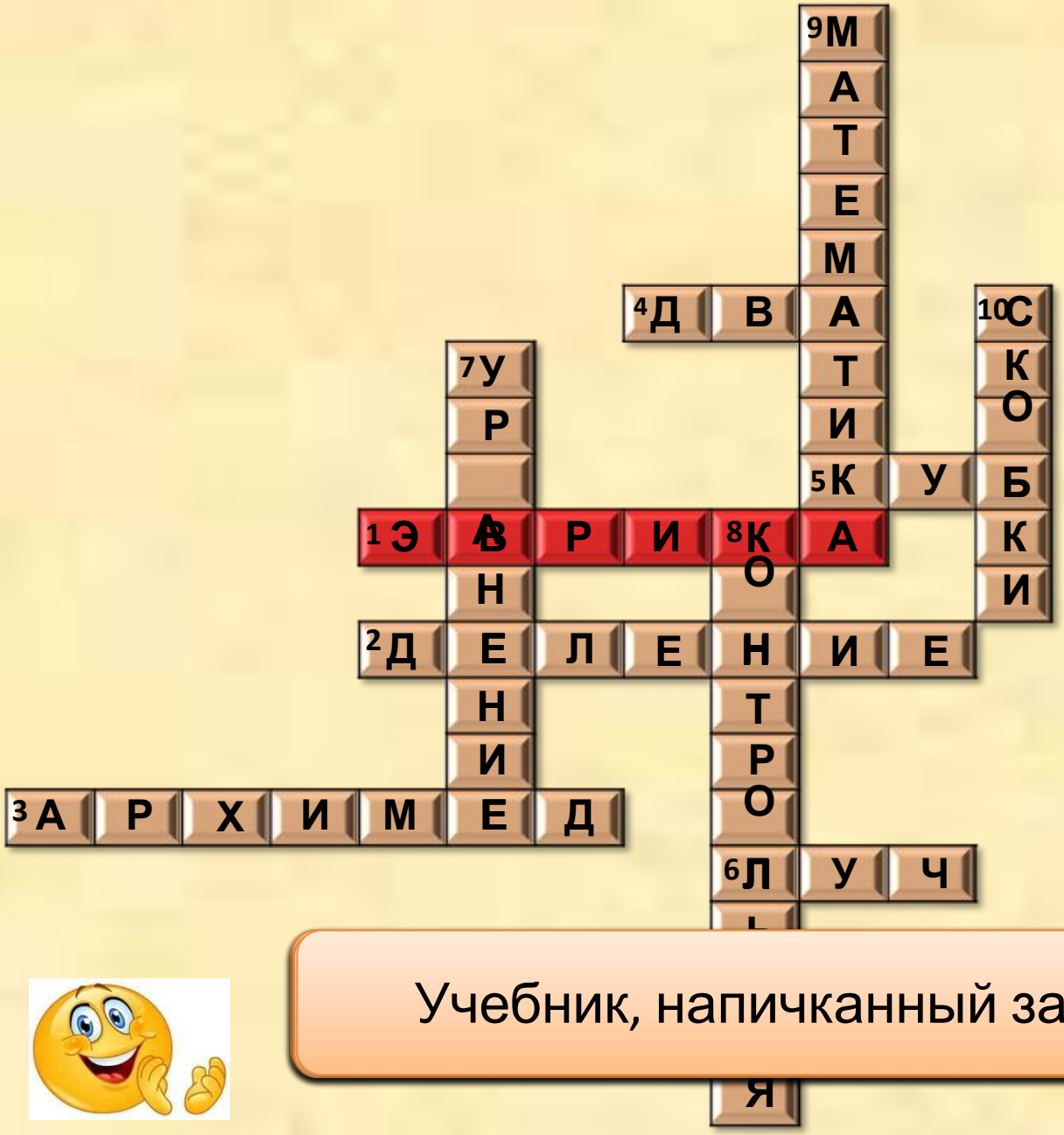

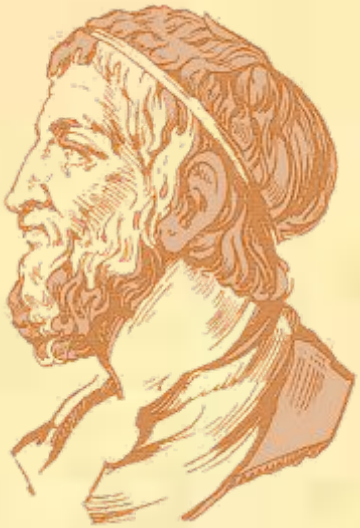

Учебник, напичканный задачками

Очень рады будем вас видеть снова в нашей харчевне «Три поросёнка»

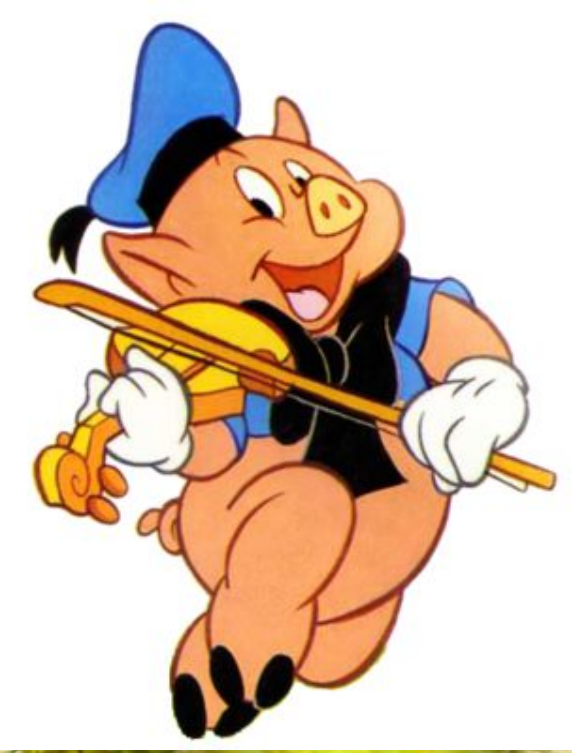

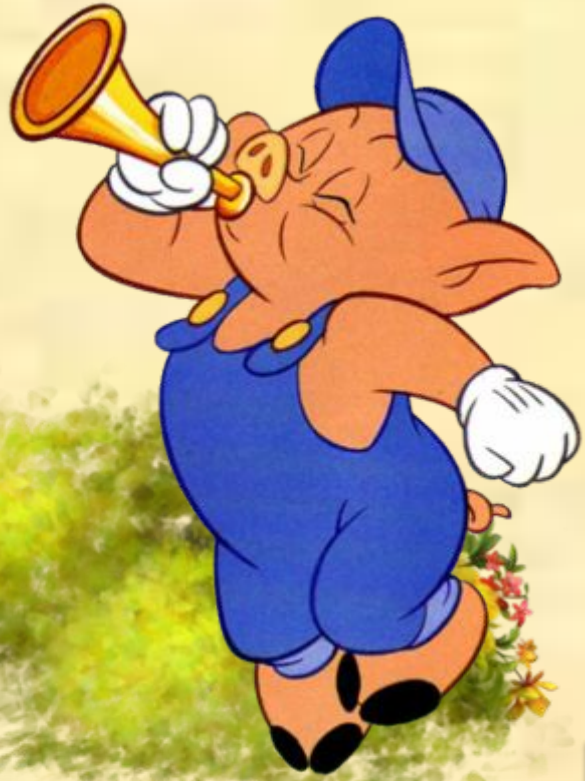

Заколдованный лес

5 – 7 классы

Какой знак нужно поставить между цифрами 3 и 4, чтобы получилось число больше, чем 3, но меньше, чем 4?

Плюс

Запятую

Деление

7 рыбаков съели 7 судаков за 7 дней. За сколько дней 10 рыбаков съедят 10 судаков?

7 дней

10 дней

1 день

Сколько трехзначных чисел можно записать с помощью цифр 1, 2, 3, при условии, что цифры не повторяются?

3

6

5

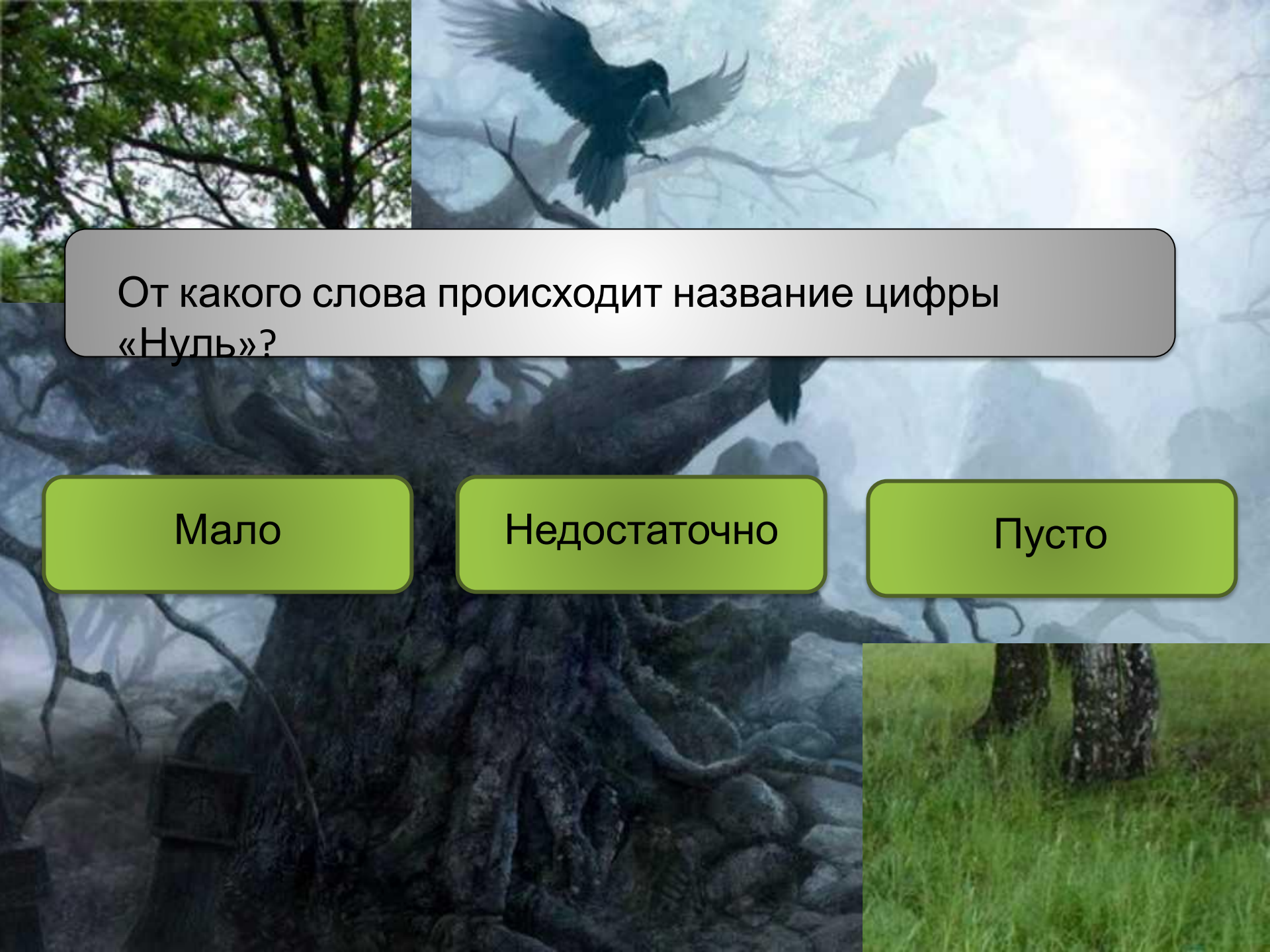

От какого слова происходит название цифры «Нуль»?

Мало

Недостаточно

Пусто

Как правильно пишется слово «_д_ница»?

Еденица

Идиница

Единица

Число, которое не относится ни к простым, ни к составным?

3

1

2

Кто автор первого русского учебника математики?

Магницкий

Виленкин

Колмагоров

Площадь квадрата равна 196 см^2. Чему равна длина стороны?

49 см

98 см

14 см

Числа, которые употребляются при счете предметов

Целые

Натуральные

Рациональные

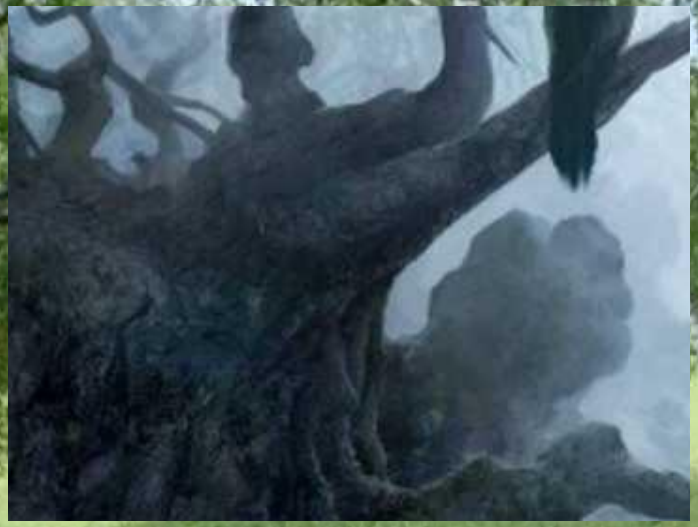

В добрый путь!

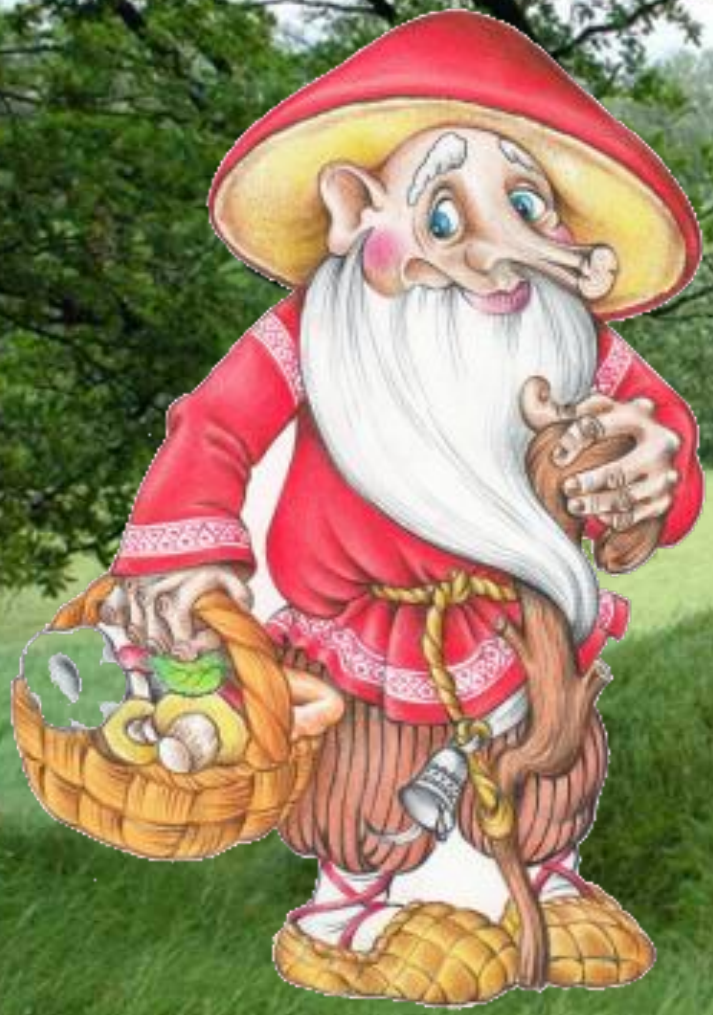

Желаю в пути не грустить и не устать!

В каморке у папы Карло

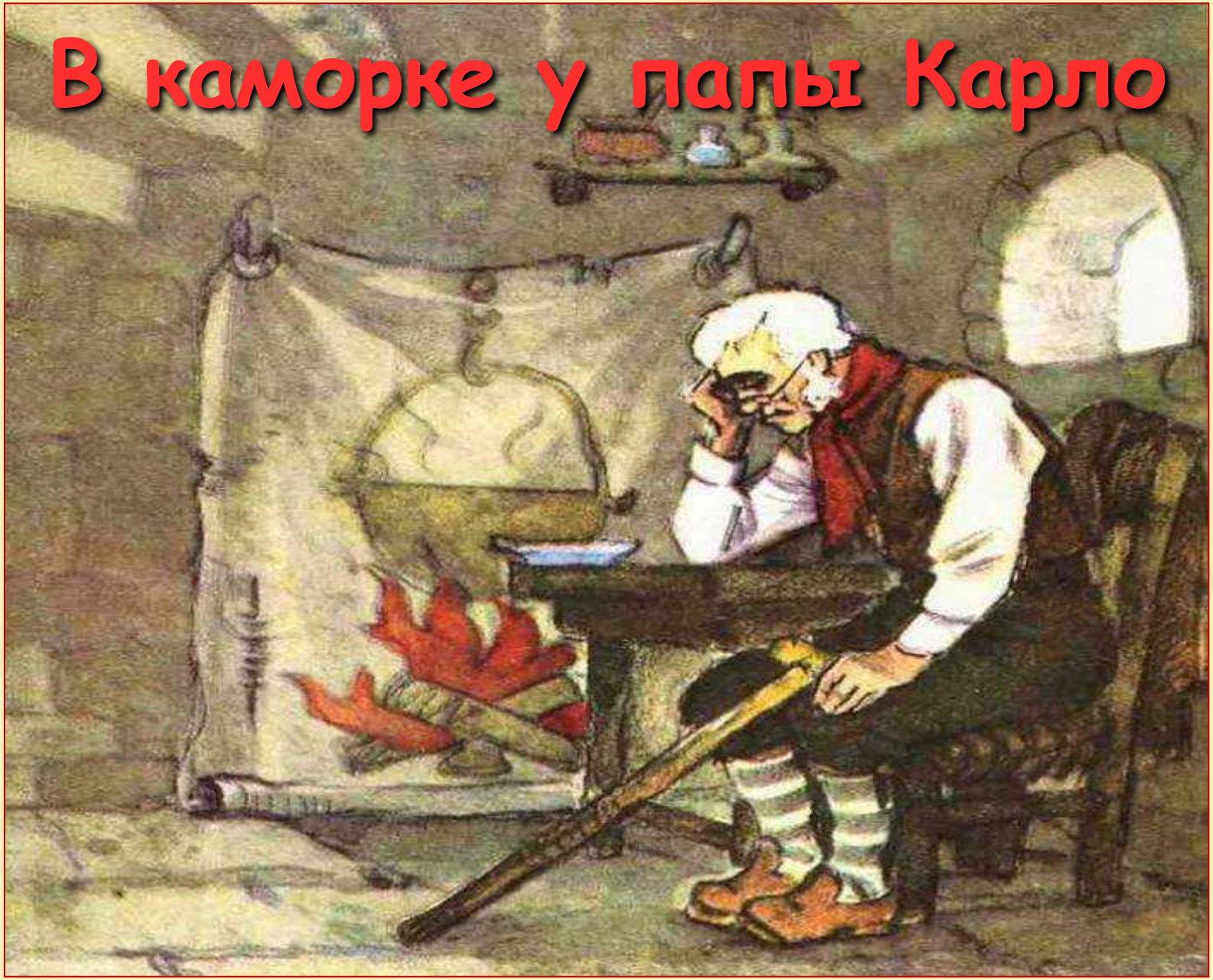

Из спичек построен дом. Переложите 2 спички так, чтобы дом повернулся другой стороной.

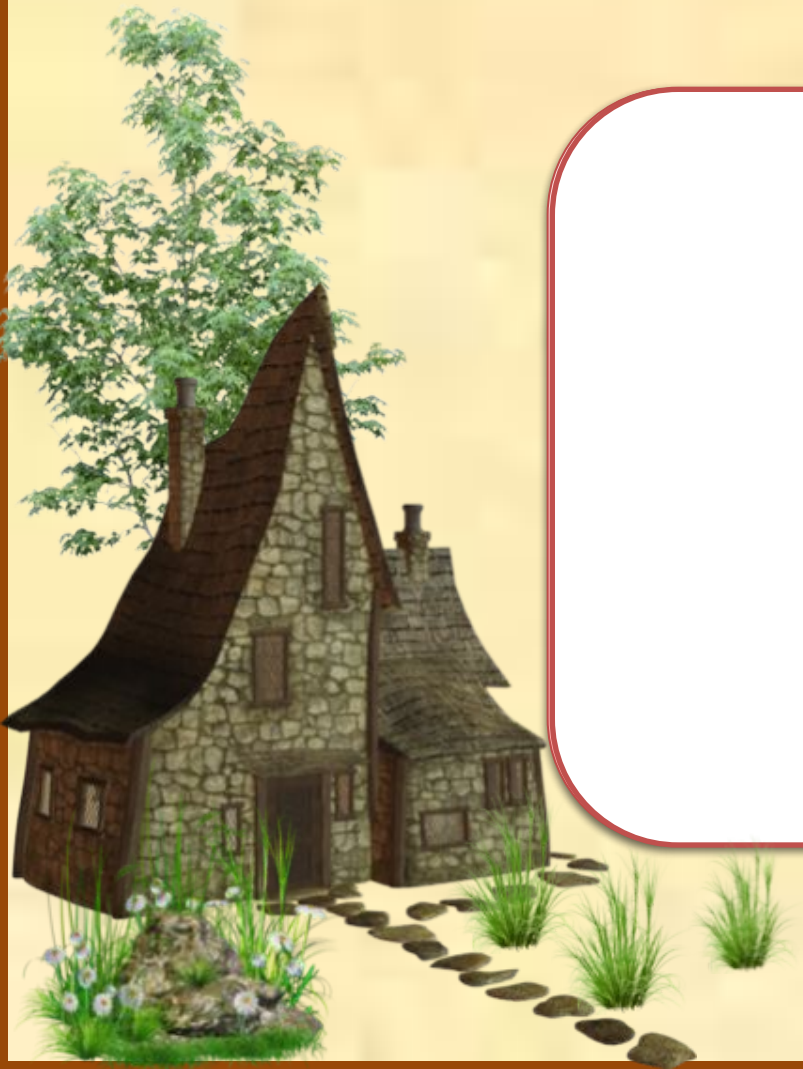

Переложите одну спичку так, чтобы равенство стало верным.

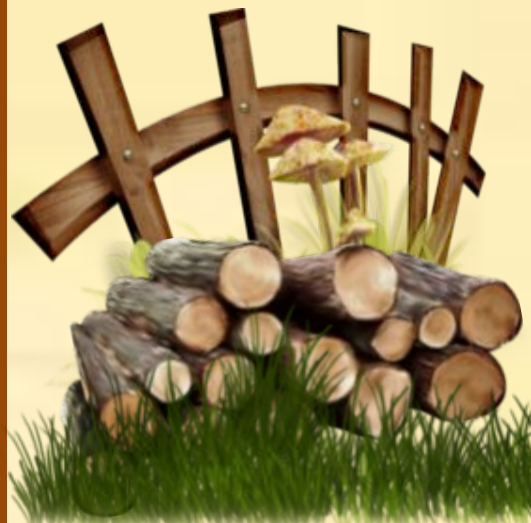

Переложите две спички так, чтобы образовалось 5 равных квадратов.

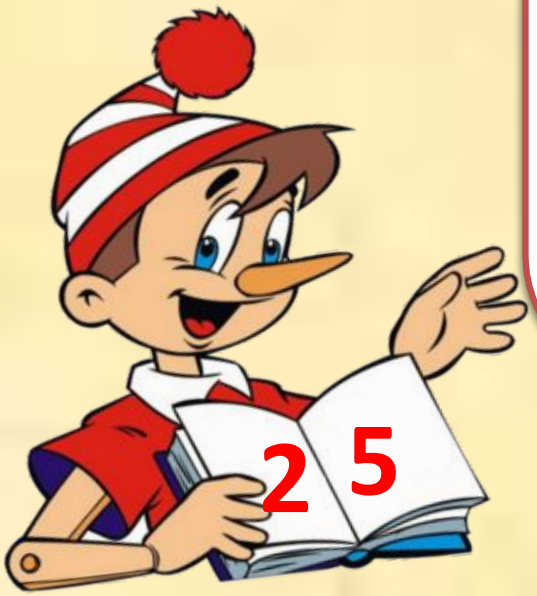

Переложите 5 спичек так, чтобы получилось 3 квадрата.

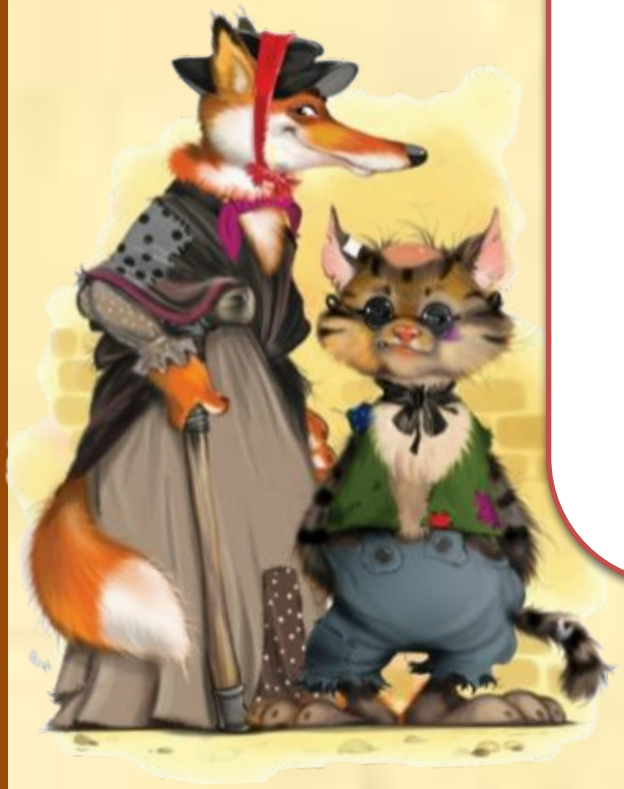

Переложите 3 спички так, чтобы получилось 3 одинаковых квадрата.

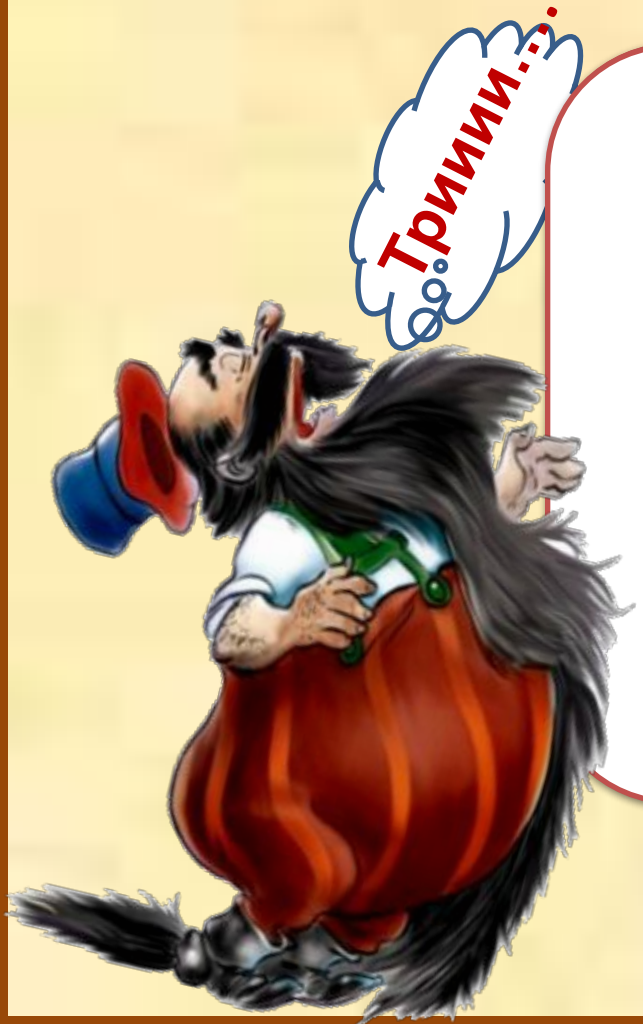

Уберите 4 спички так, чтобы осталось 5 квадратов.

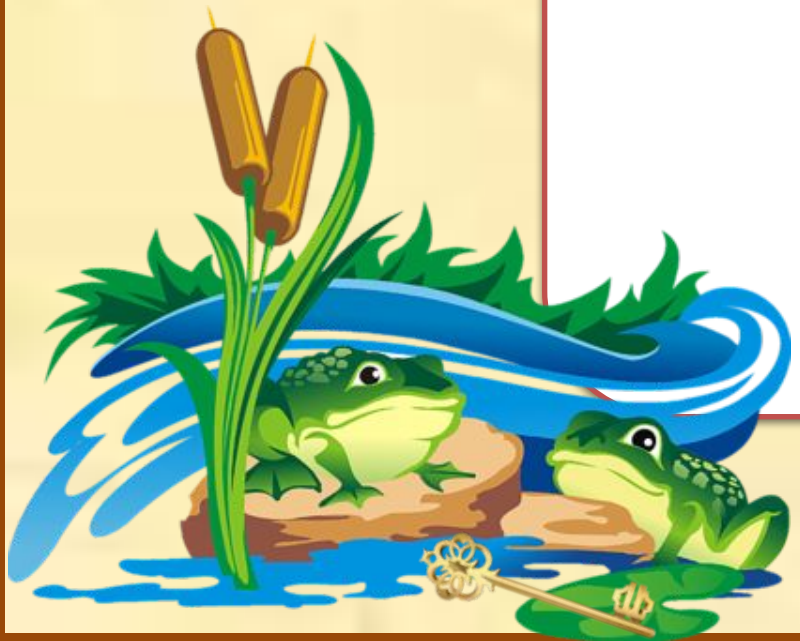

Уберите 8 спичек так, чтобы осталось 2 квадрата.

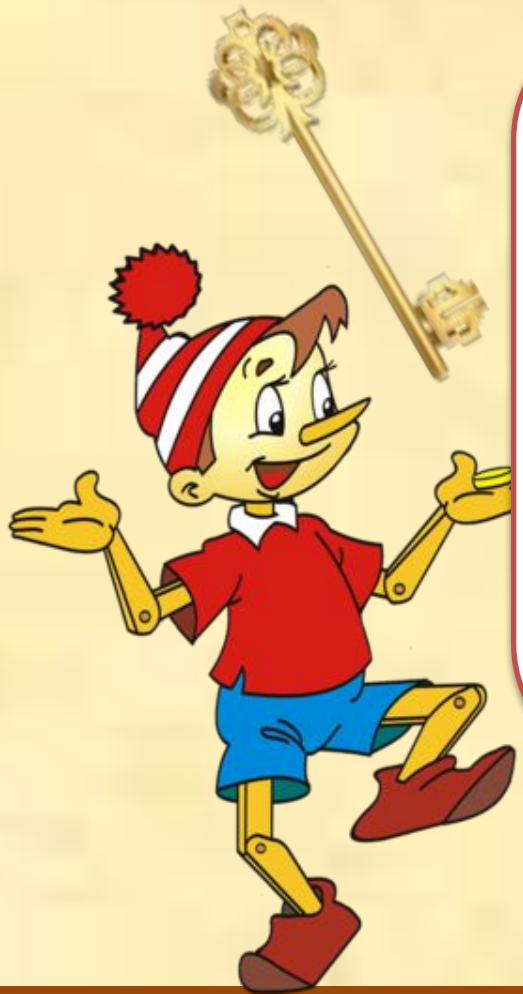