Занятие № 7. Особенности организации сцифоидных медуз и гребневиков.

Задания:

1. Изучить и зарисовать внешнее строение медузы аурелии (рис. 53).
2. Записать схему жизненного цикла аурелии.
3. Зарисовать внешнее строение гребневиков *Pleurobrachia sp.* и *Cestus veneris*.
4. Зарисовать схему строения аборального органа гребневика.
5. Зарисовать схему эмбрионального развития Гребневиков.
6. Записать систематическое положение изучаемых объектов.

Схема жизненного цикла аурелии

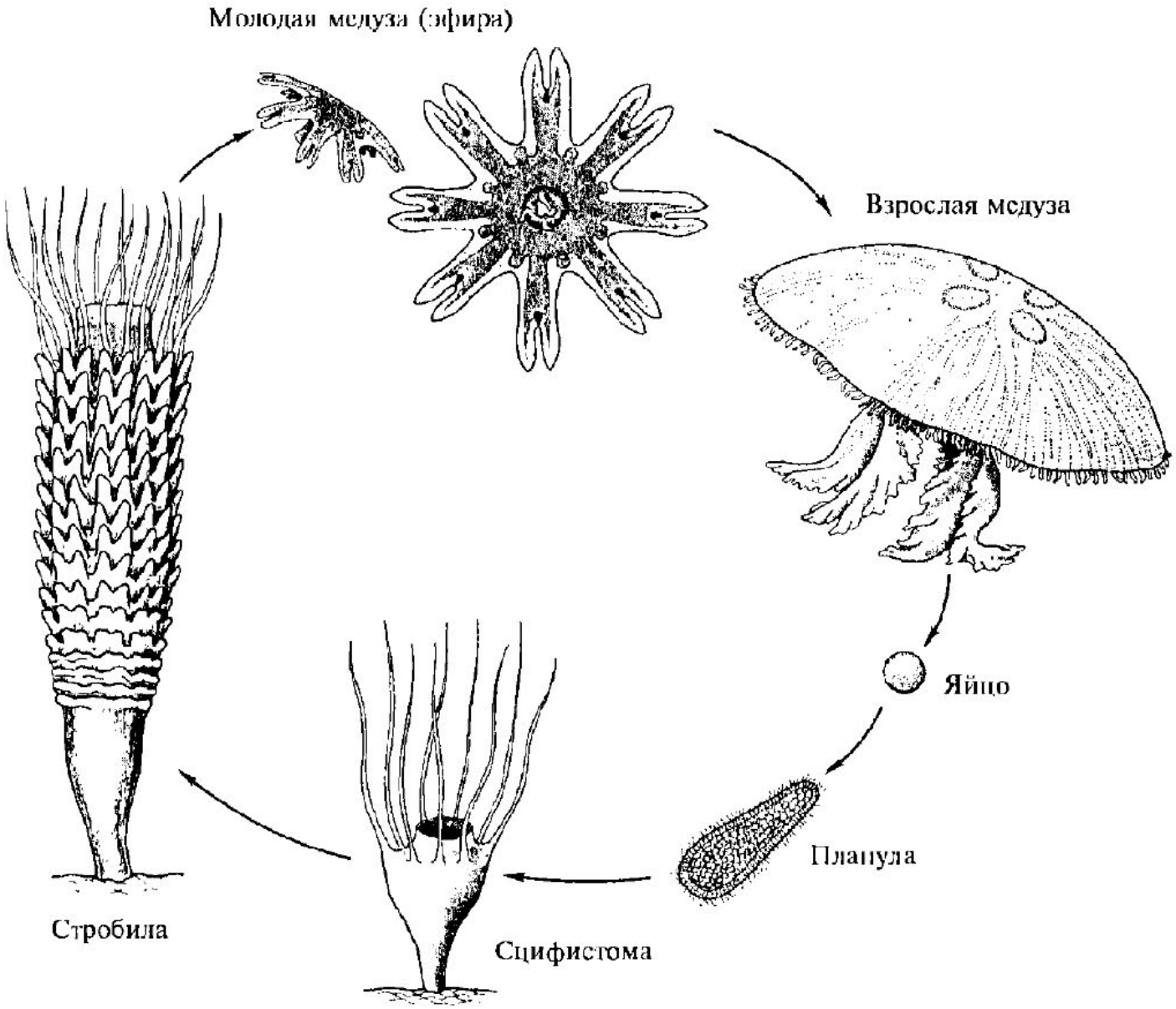

Внешний вид гребневика *Pleurobrachia sp.*

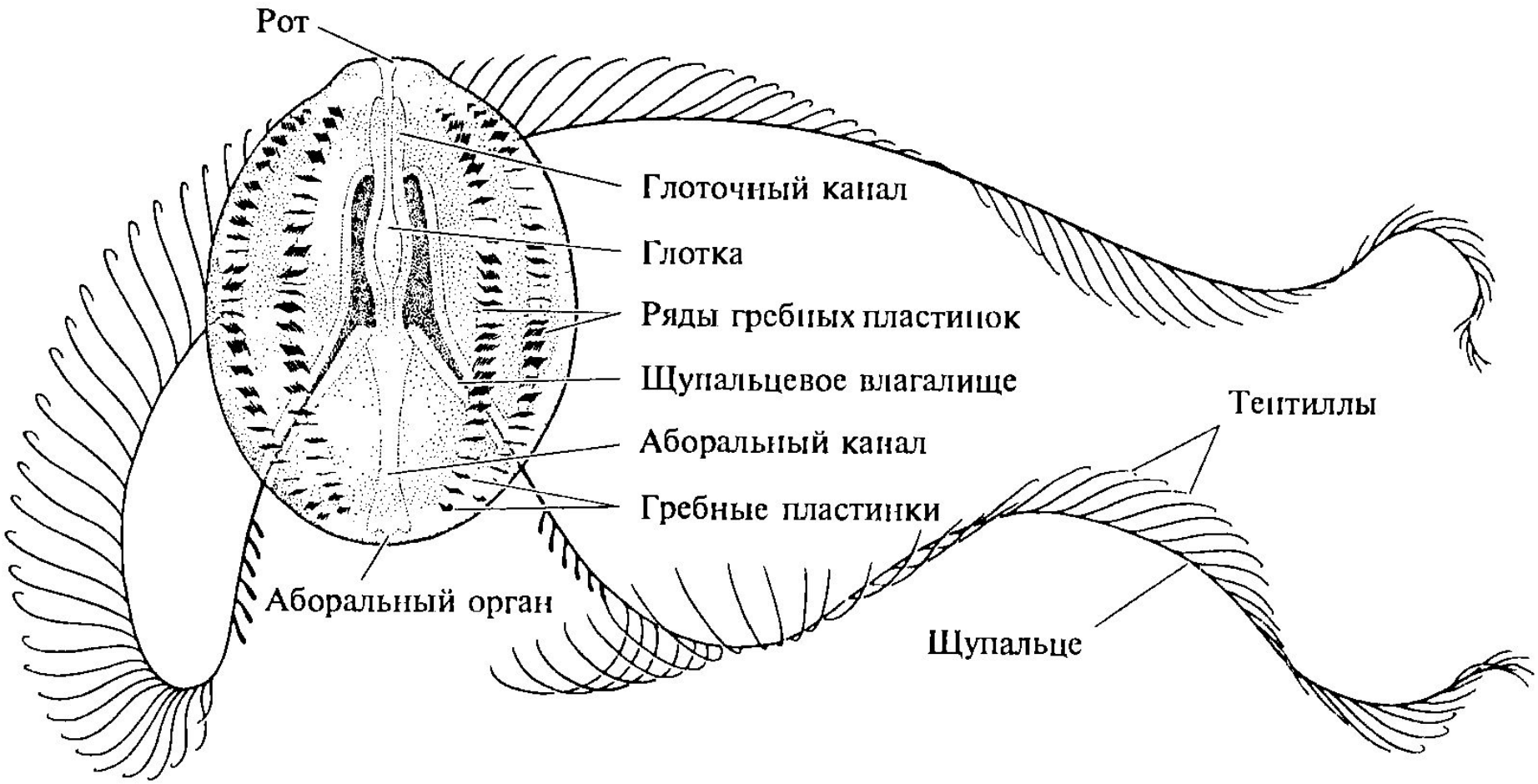

Внешний вид гребневика *Cestum veneris* Les.

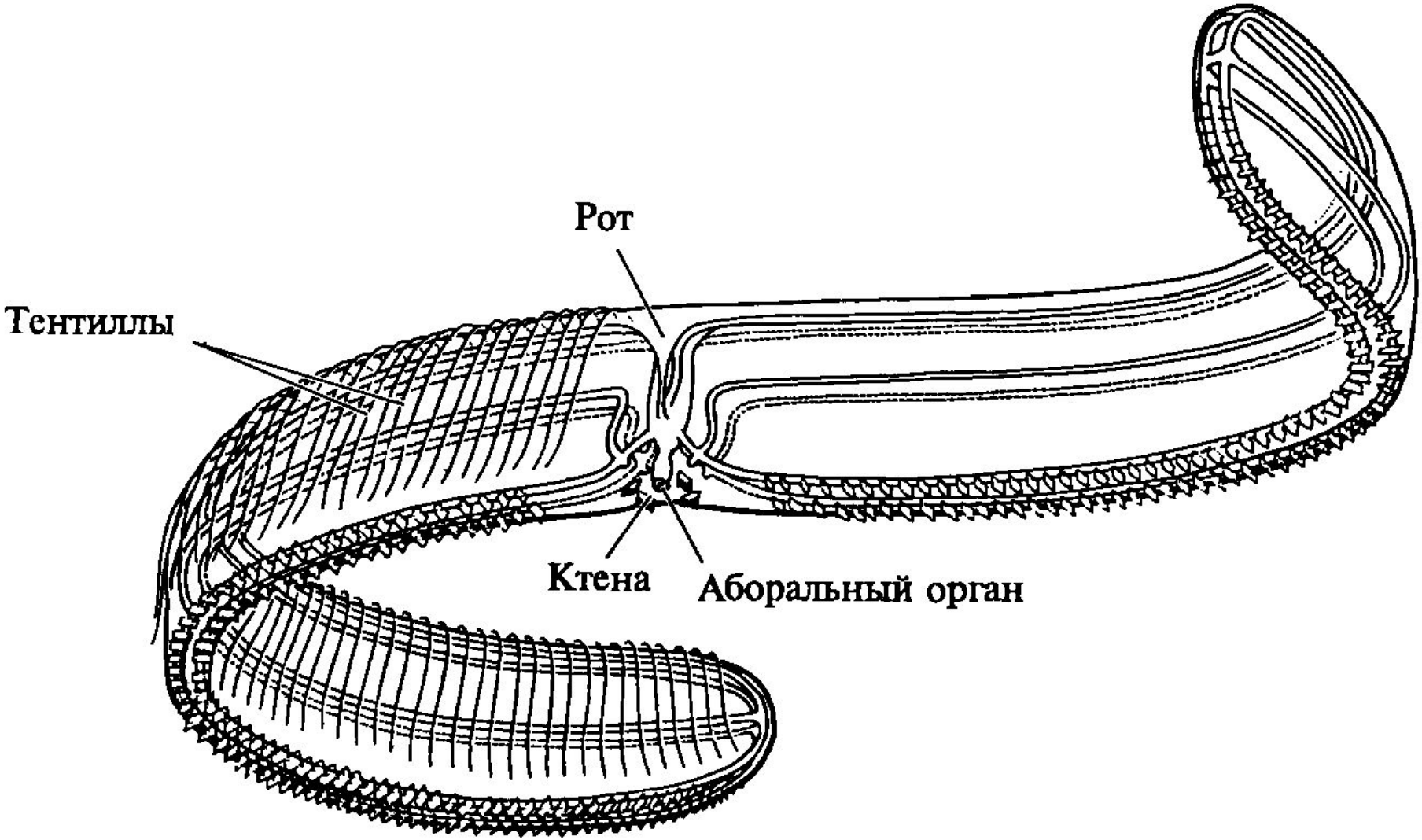

Схема строения аборального органа гребневика

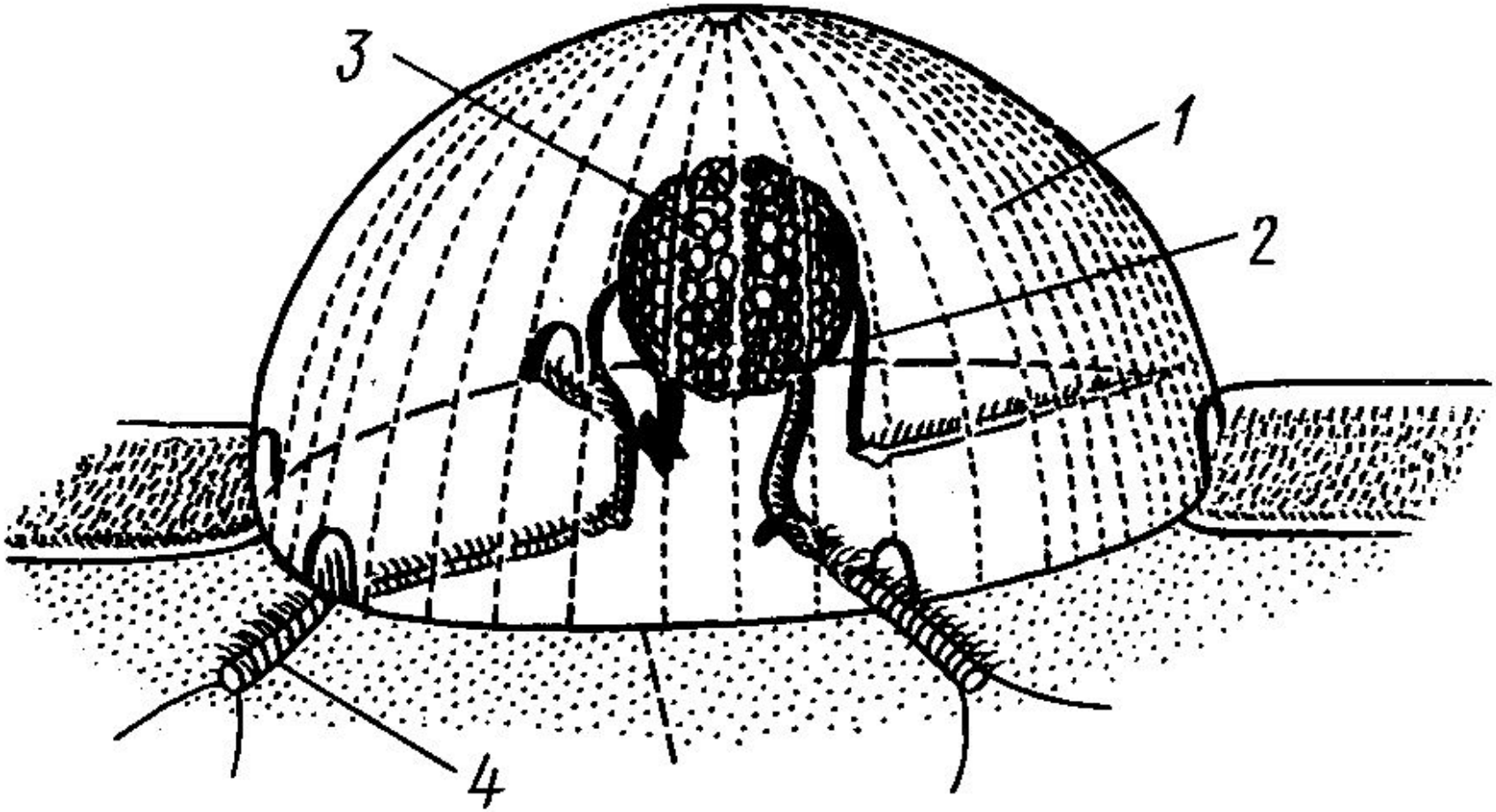

1 — колпачок (колокол) из слившихся ресничек, *2* — дужки, *3* — статолит, *4* — мерцательные бороздки

Superregnum Opisthokonta (Cavalier-Smith, 1987)
Regnum Metazoa Haeckel, 1874
Subregnum **Eumetazoa** (Bütschli, 1910)
Divisio **Diploblastica** (Lankester, 1873) (= **Radiata** Linnaeus, 1758)
Phylum ***Cnidaria*** Hatschek, 1888
Subphylum ***Medusozoa*** Petersen, 1979
Classis *Scyphozoa* Goette, 1877
Subclassis Scyphomedusae Lankaster, 1877
Ordo Semaeostomeae L. Agassiz, 1862
Genus Aurelia Péron et Lesueur, 1810
Aurelia aurita (Linnaeus, 1758)
Phylum ***Ctenophora*** (Eschscholtz, 1823)
Classis Typhlocoela Ospovat, 1985
Ordo Cydippida Gegenbaur, 1856
Genus Pleurobrachia Fleming, 1822
Pleurobrachia sp.
Classis Cyclocoela Ospovat, 1985
Ordo Cestida Gegenbaur, 1856
Genus Cestum Lesueur, 1813
Cestum veneris Lesueur, 1813