Лабораторная работа №1 « Распознавание на таблицах органов и систем органов »

Цель: научиться распознавать системы органов, органы их составляющие у человека.

Уровни организации организма человека

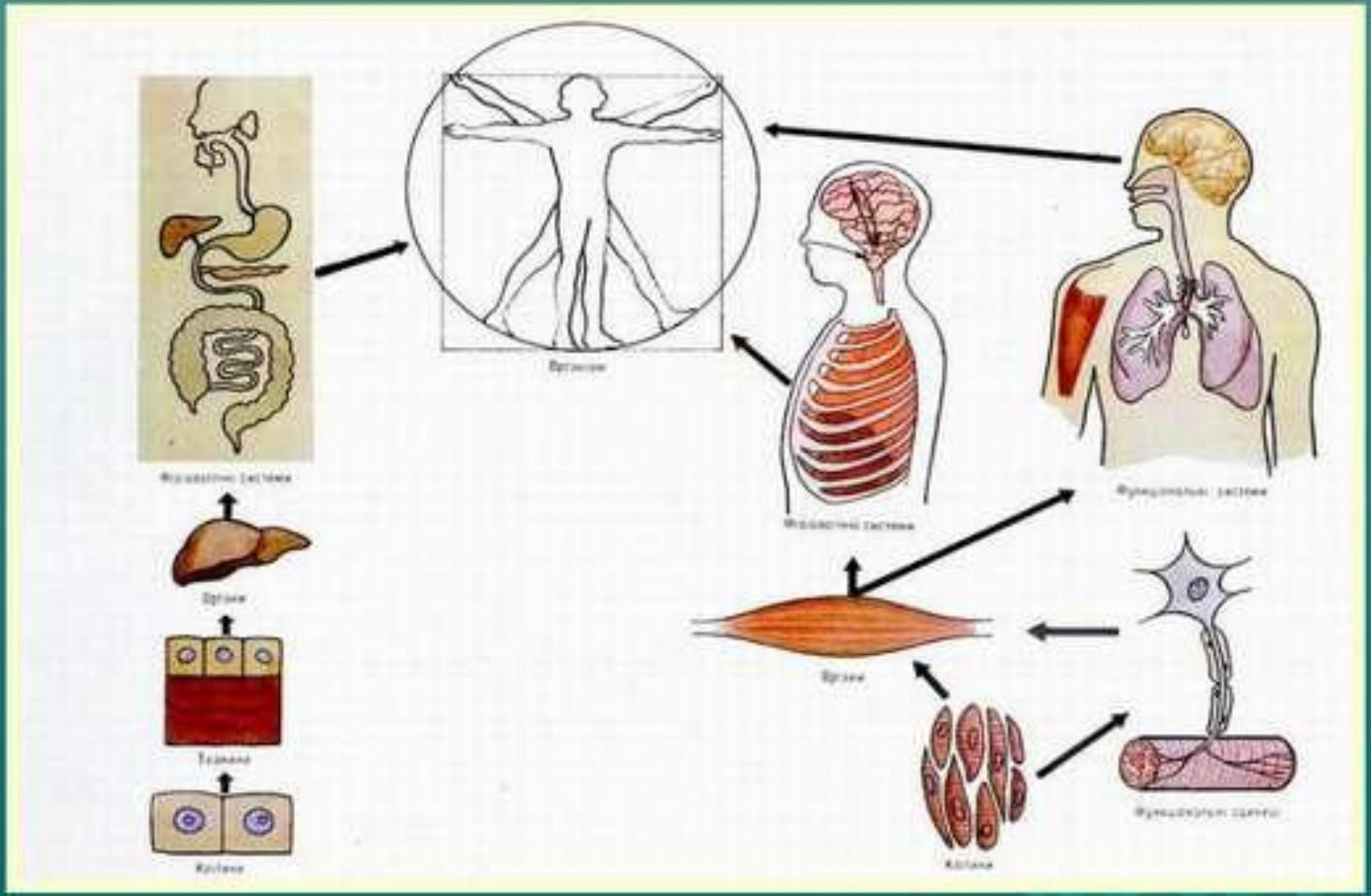

СИСТЕМЫ ОРГАНОВ

СИСТЕМА ОПОРЫ

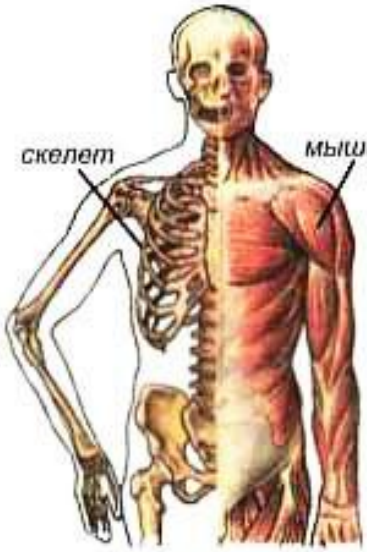

ПИЩЕВАРИТЕЛЬНАЯ СИСТЕМА

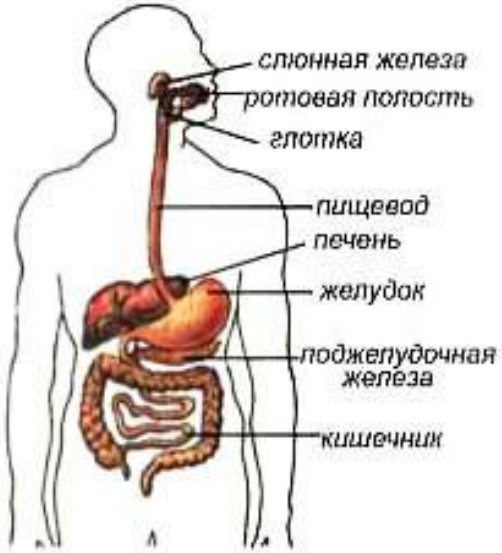

КРОВЕНОСНАЯ СИСТЕМА

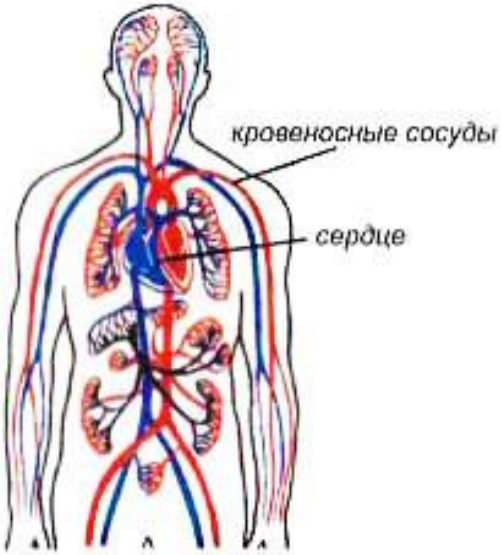

ДЫХАТЕЛЬНАЯ И ВЫДЕЛИТЕЛЬНАЯ СИСТЕМЫ

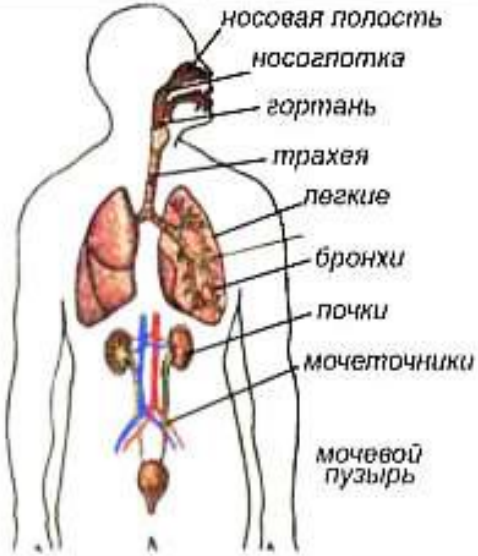

НЕРВНАЯ СИСТЕМА

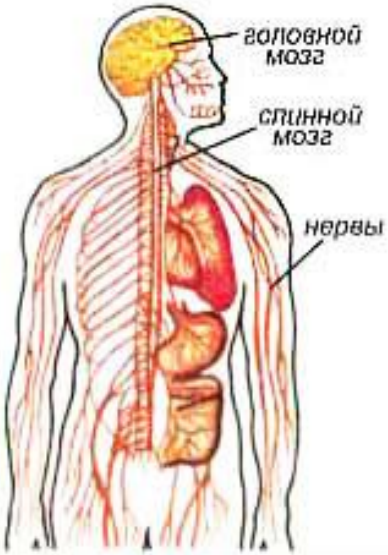

ЭНДОКРИННАЯ СИСТЕМА

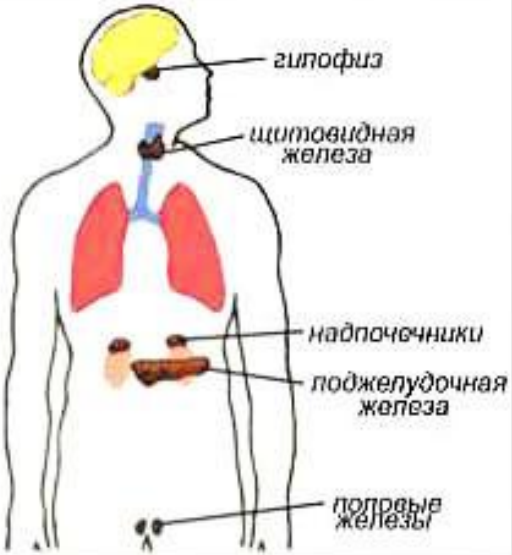

Ход работы:

- Рассмотрите рисунки органов человека, определите, название органа, к какой системе относится; где располагается; какие функции выполняет
- Заполните таблицу:

Орган	Система органов	Расположение	Функции

Внутренние органы человека

- сердце

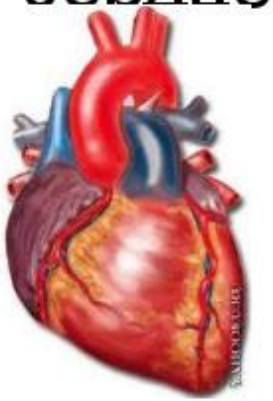

- печень

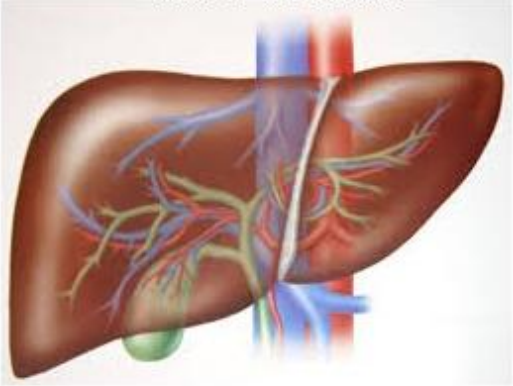

- мозг

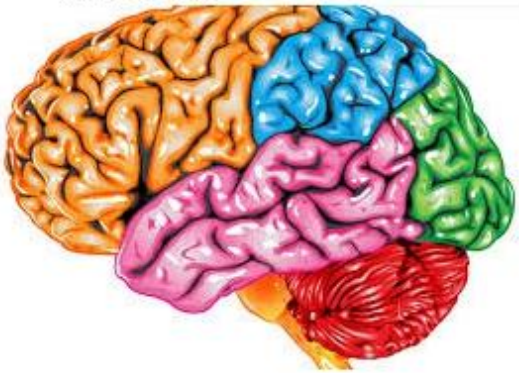

- желудок

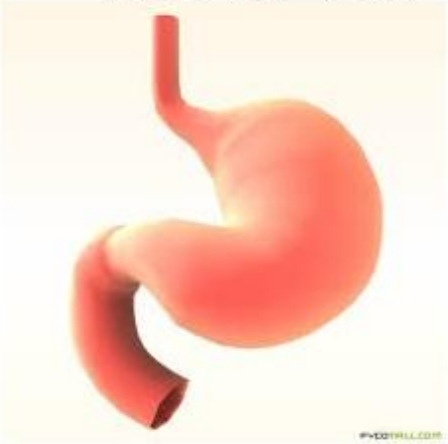

- лёгкие

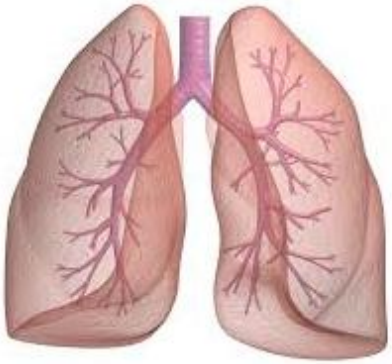

- кишечник

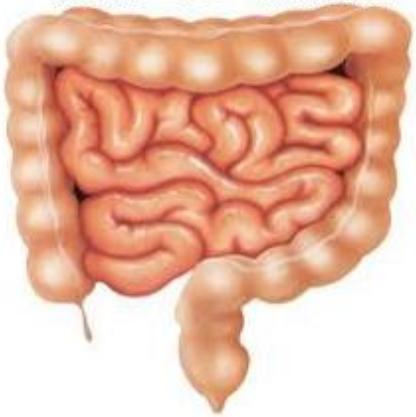

Вывод: