Игра «Колесо фортуны»

Степь да степь кругом

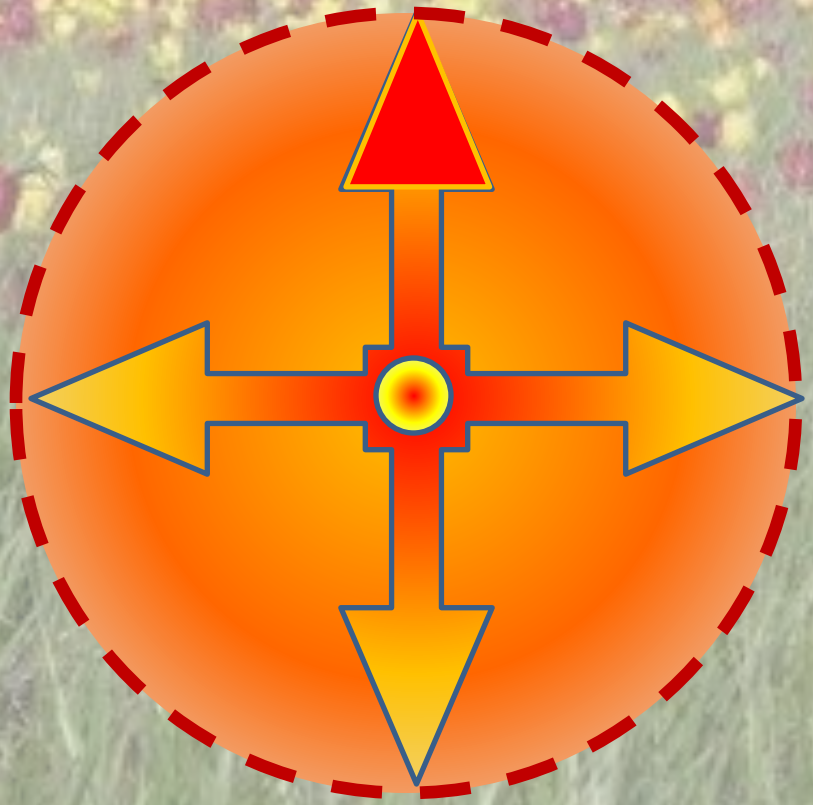

Выход

Правила игры

Щелкайте по барабану

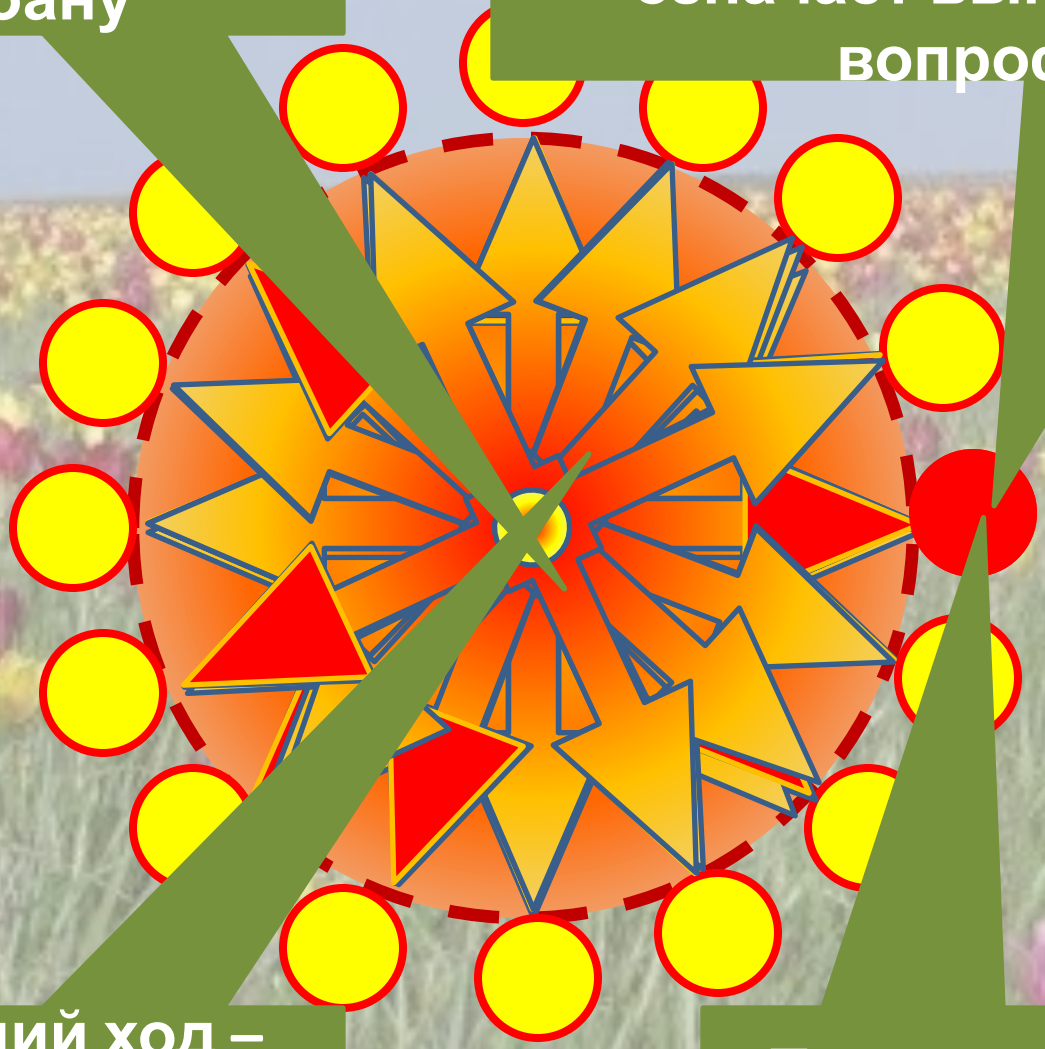

Меняющийся цвет кружка означает выпавший вопрос

Следующий ход – снова щелчком по барабану.

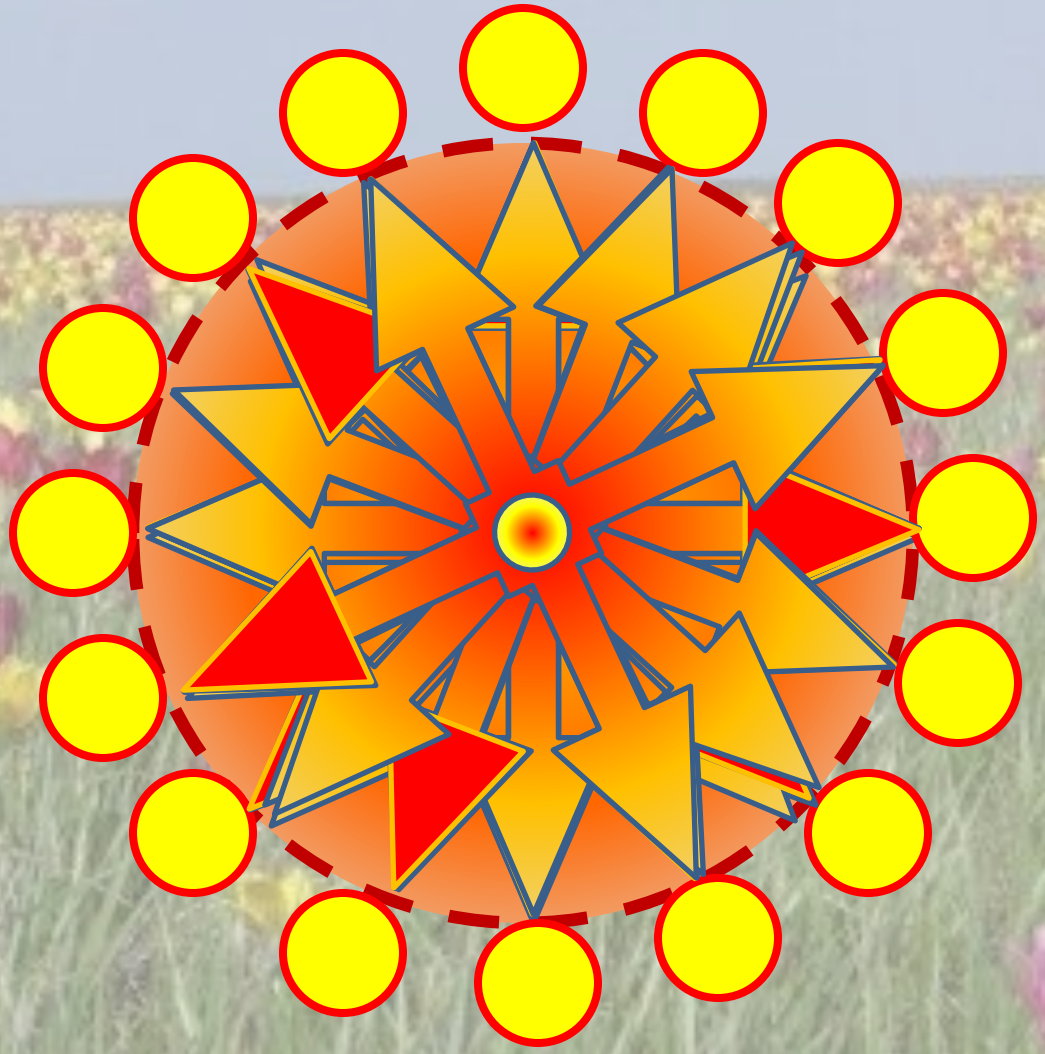

Переход к вопросу по гиперссылке

Выход

1. Почему лесная зона сменяется степью

Уменьшается количество осадков

Выход

2. Как изменяется температура в степи при движении на восток

Температура понижается

Выход

3. Как называется тип климата степи

Умеренный континентальный

Выход

4. Что такое эфемеры?

Растения с коротким сроком вегетации

Выход

5. Почему в степи почти нет деревьев ?

Недостаточно влаги

Выход

6. Почему степи зеленеют весной.

Весной после таяния снега достаточно влаги

Выход

7. Какую почву В. В. Докучаев назвал царем почв?

Чернозем

Выход

8. Почему при одинаковом количестве осадков в тундре влажно, а в степи сухо?

Испаряемость в степи больше

Выход

9. Почему почвы степей плодородны ?

Значительный травяной опад, нет промыва почв

Выход

10. Почему у растений летнего периода длинные и разветвленные корни?

Засушливо. Растения достают воду с большой глубины

Выход

11. Где в степи можно увидеть деревья?

В долинах рек, балках

Выход

12. Почему животные степей живут стадами?

Облегчает защиту слабых членов от хищников

Выход

13. Почему в степи много мелких животных ?

В степи открытое пространство, легче спрятаться

Выход

14. Почему в степи преобладают антропогенные ландшафты?

Черноземные почвы и благопрятный климат

Выход

15. Что способствует развитию эрозии?

Распаханность

Выход

16. Какие опасные явления природы могут быть в степи ?

Засухи, пожары, суховеи

Выход

Молодцы!

Все знаете на отлично

Выход