Муниципальное бюджетное образовательное учреждение Петровская средняя общеобразовательная школа Урюпинский район Волгоградская область

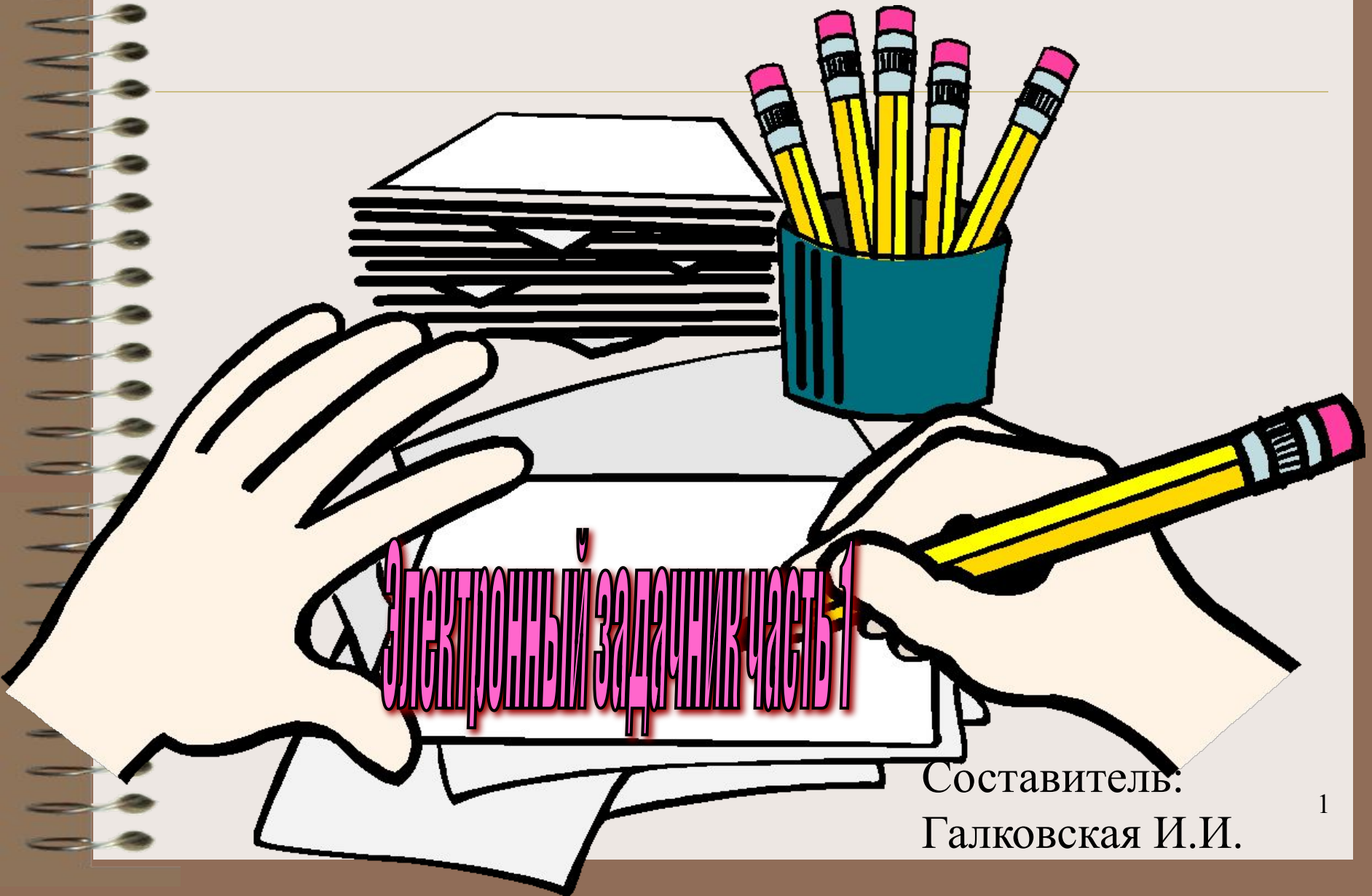

Электронный задачник часть 1

Составитель:
Галковская И.И.

Содержание (Моногибридное скрещивание)

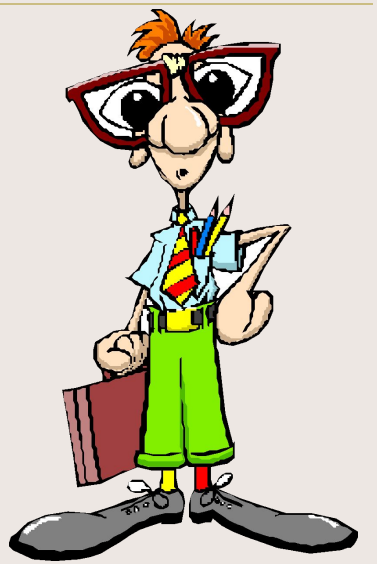

Задачи с ответами

- Задача 1.1
- Задача 1.2
- Задача 1.3
- Задача 1.4
- Задача 1.5

Задачи в рисунках: 1.6 Задачи в рисунках: 1.6 ; 1.7; Задачи в рисунках: 1.6 ; 1.7; 1.8 Задачи в рисунках: 1.6 ; 1.7; 1.8 1.9 Задачи в рисунках: 1.6 ; 1.7; 1.8 1.9; 1.10Задачи в рисунках: 1.6 ; 1.7; 1.8 1.9; 1.10; 1.11.

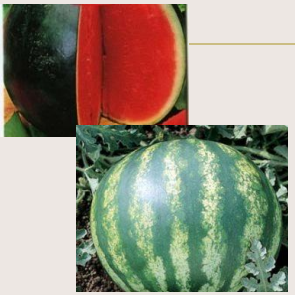

Гладкая окраска арбузов наследуется как рецессивный признак. Какое потомство получится от скрещивания двух гетерозиготных растений с полосатыми плодами?

- ?-гладкая окраска
- ?-полосатая окраска

- Фенотип P: ♂ 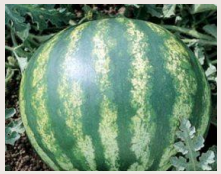 X ♀ 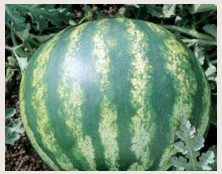
- Генотип P: ?
- Гаметы: ?
- Генотип F: ?
- Фенотип F: ?

Задача 1.1

Задача 1.2

- Определите генотипы и фенотипы потомства от брака кареглазых родителей. Отец женщины имел голубые глаза, а в роду мужчины все родственники по материнской и отцовской линии были кареглазыми. Известно, что карие глаза являются доминантным признаком

Задача 1.2

Задача 1.3

- У человека ген полидактилии доминирует над нормальной пятипалой рукой. В семье, где у одного родителя шестипалая кисть, а у второго – нормальное строение кисти, родился ребенок с нормальным строением кисти. Определите вероятность рождения второго ребенка без аномалии.

Задача 1.3

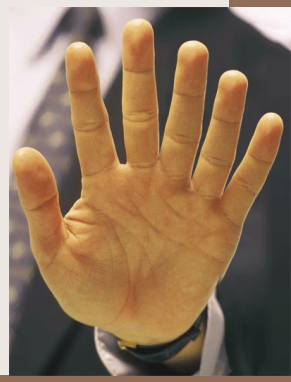

Задача1.4

- У фасоли черная окраска кожуры доминирует над белой. Определить окраску семян, полученных в результате скрещивания гомозиготных растений с черной окраской семенной кожуры с растениями с белыми семенами.

Задача 1.4

Задача 1.5

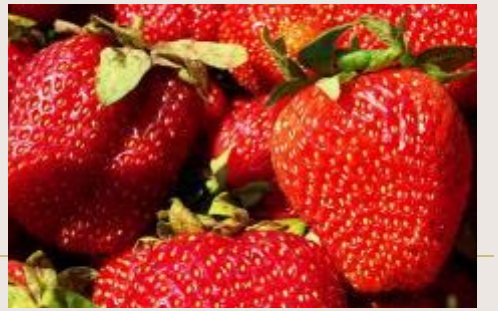

- Задача 1.5 Растения красноплодной земляники при скрещивании между собой всегда дают потомство с красными ягодами, а растения белоплодной земляники – с белыми. В результате скрещивания этих сортов друг с другом получаются розовые ягоды. Каким будет потомство, если скрестить гибриды с розовыми ягодами?

Задача1.5

Задача 1.6

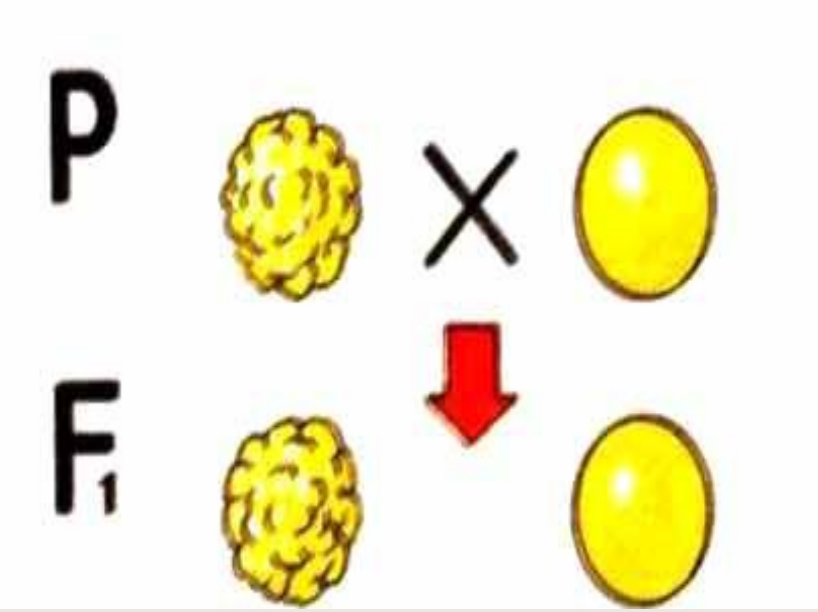

50% 50%

- Гладкая поверхность семян доминирует над морщинистой. Рассмотрите рисунок и определите генотип родителей.

Задача1.6

Задача 1.7

P: 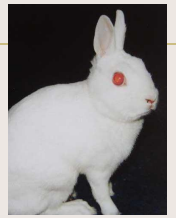 x 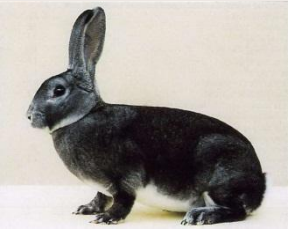

F: 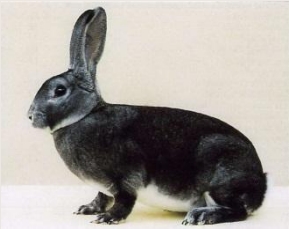

- Какая окраска шерсти у кроликов доминирует?
- Каковы генотипы родителей и гибридов первого поколения?

Задача 1.8

P: 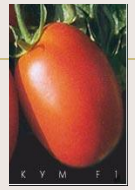 x 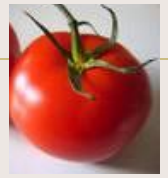

F 1: 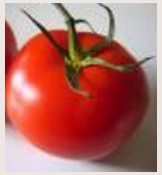 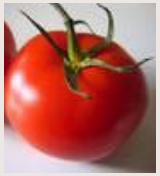 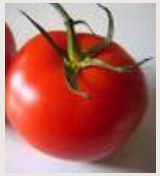 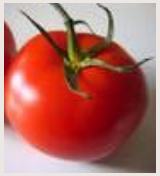 100%

F 2: 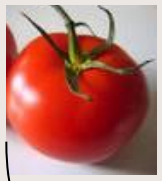 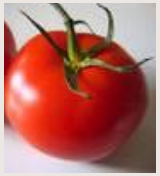 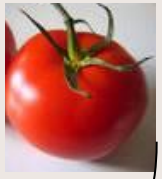 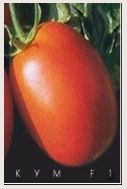

75% 25%

- Какая форма плодов доминирует?
- Каковы генотипы родителей и потомства первого и второго поколения?

Задача 1.9

А)

Р: 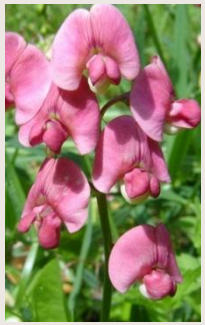 х 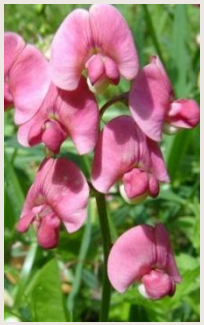

В)

Р: 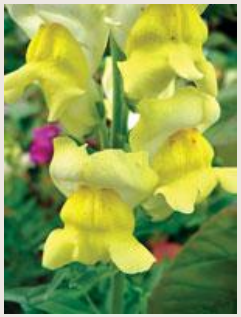 х 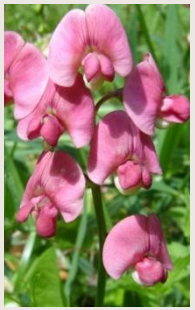

- Определите генотипы исходных растений, если в случае (А) оба растения гетерозиготны по окраске, а в случае (В) гетерозиготно лишь одно растение. Составьте схемы скрещивания и укажите фенотипы и генотипы потомства в обоих случаях

Задача 1.10

P: 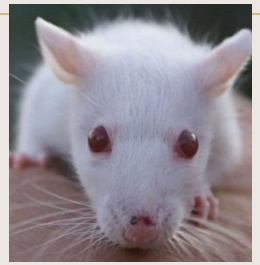 x 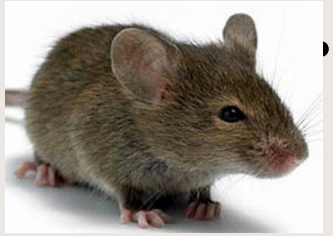

F 1: 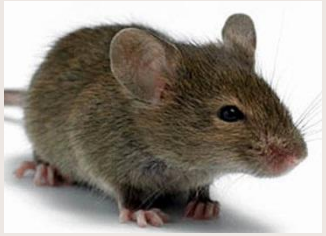

F 2: ?

- Определите, какая окраска шерсти доминирует у мышей?
- Назовите генотипы родительских форм и гибридов первого поколения, если известно, что родители гомозиготны.
- Каковы будут фенотипы и генотипы гибридов второго поколения?

Задача 1.11

P: ♀ 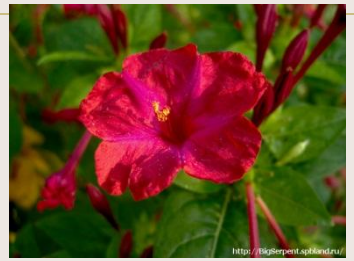 x ♂ 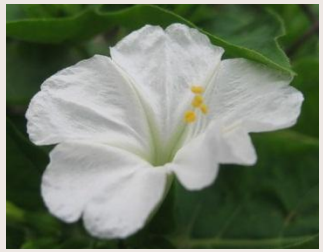

F 1: 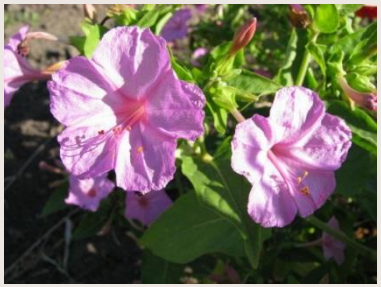

- У ночной красавицы красная окраска цветка неполно доминирует над белой. Составьте схему скрещиваний получения потомства первого и второго поколения. Каково будет расщепление по фенотипу во втором поколении?

Задача 1.12

- Ген диабета рецессивен по отношению к гену нормального состояния.
- У здоровых супругов родился ребенок, больной диабетом.
- а) Сколько типов гамет может образоваться у отца?

б) Сколько типов гамет может образоваться у матери?

- в) Какова вероятность рождения здорового ребенка в данной семье?
- г) Сколько разных генотипов может быть у детей в этой семье?
- д) Какова вероятность того, что второй ребенок может родиться больным?

Задача 1.13

- У гороха нормальный рост наследуется как доминантный признак. Нормальное растение гороха скрещено с карликовым. В потомстве произошло расщепление признаков: 123 растения нормальных, 112 карликовых. Определите генотипы родителей и потомков.

Задача 1.14

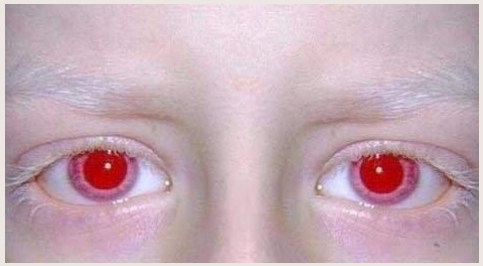

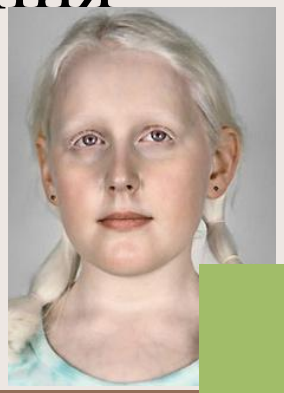

- Альбинизм у человека наследуется как рецессивный признак. В семье, где один из супругов альбинос, а другой имеет нормальную пигментацию, первый ребенок имеет нормальное развитие пигмента, а второй альбинос. Определите генотипы родителей и двух детей. Какова вероятность рождения третьего ребенка здоровым?

Задача 1.15

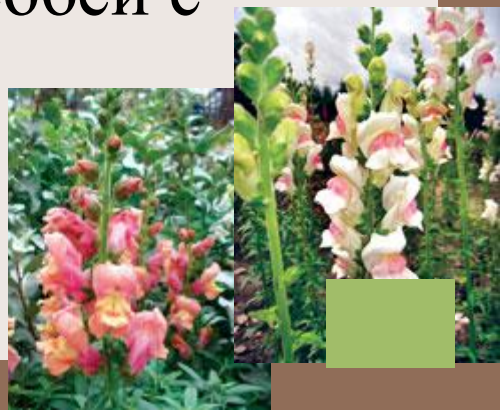

- У львиного зева растения с широкими листьями при скрещивании между собой дают потомство тоже с широкими листьями, а растения с узкими листьями – только потомство с узкими листьями. В результате скрещивания широколистной и узколистной особей возникают растения с листьями промежуточной ширины. Каким будет потомство от скрещивания двух особей с листьями промежуточной ширины

Задача 1.16

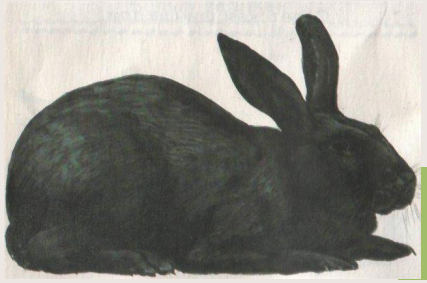

- Были взяты 6 кроликов – самок и скрещены с рецессивным гомозиготным черным самцом. В пяти случаях все потомство состояло из серых кроликов. В одном случае среди 9 кроликов было 5 серых и 4 черных. Напишите генотипы родителей и потомства во всех случаях скрещивания.

Задача 1.17

- У собак короткая шерсть доминирует над длинной. Охотник купил собаку с короткой шерстью и хочет быть уверен, что она не несет генов длинной шерсти. Какого партнера по фенотипу и генотипу надо подобрать для скрещивания, чтобы проверить генотип купленной собаки? Составьте схему скрещивания. Каков должен быть результат, если собака чистопородная?

Задача 1.18

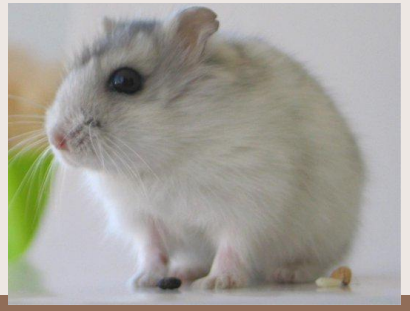

- У мышей длинные уши наследуются как доминантный признак, а короткие уши – как рецессивный. Скрестили самца с длинными ушами с самкой с короткими ушами. В первом поколении все потомство получилось с длинными ушами. Определите генотип самца.

Задача 1.19

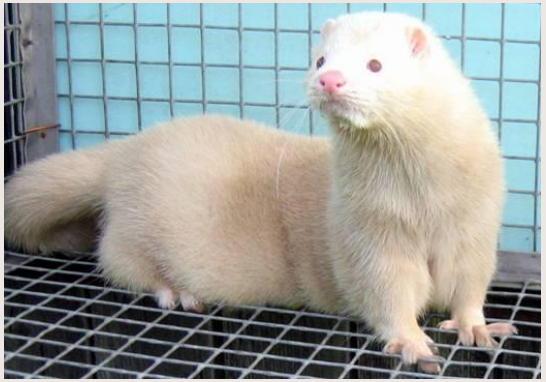

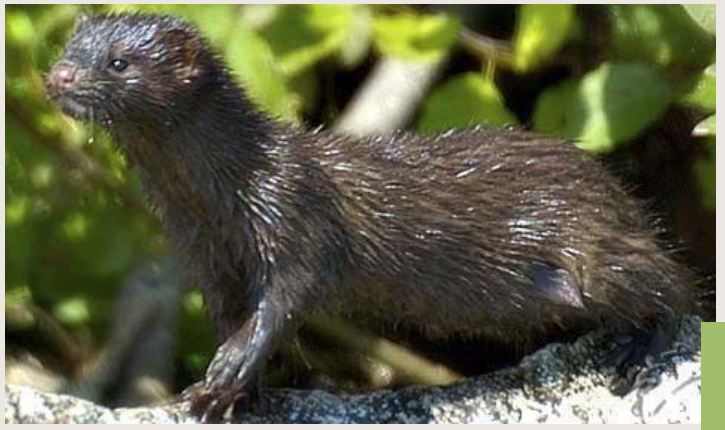

- Кохинуровые норки (светлая окраска с темным крестом на спине) получаются в результате скрещивания белых норок с темными. Какое потомство можно ожидать от скрещивания кохинуровых норок с белыми?

Задача 1.20

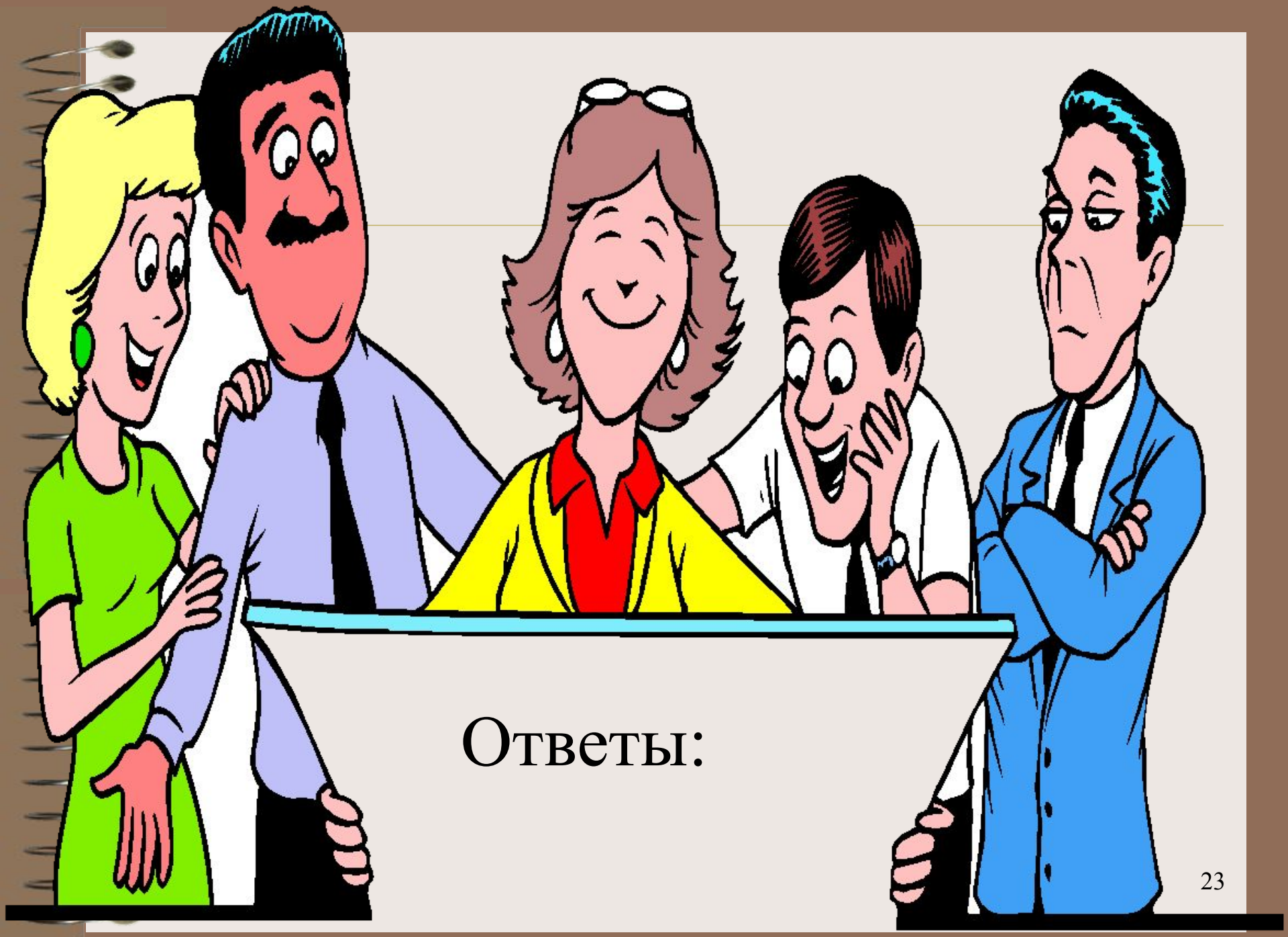

- У человека ген праворукости доминирует над геном леворукости. Женщина –правша выходит замуж за мужчину – правщу. Известно, что отцы у обоих были левшами. Какова вероятность рождения левшей в этой семье?

Ответы:

Задача 1.1

75% полосатых и 25% гладких

75% гладких и 25% полосатых

50% гладких и 50% полосатых

Задача 1.2

Все потомство будет кареглазым

50% кареглазых и 50 % голубоглазых

Задача 1.3

Равна 0

25%

50%

Задача 1.4

100% семян черной окраски

50% семян черных и 50% семян белых

100% семян белого цвета

Задача 1.5

50% с красными плодами и 50% с белыми

25% с 25% с белыми, 50%с розовыми,
25% с красными

75% с розовыми и 25% с белыми

Задача 1.6

АА и Аа

АА и аа

Аа и аа

Молодец!

Подумай!

1.1	**1.2**	**1.3**	**1.4**	**1.5**	**1.6**

Неправильно!

1.1

1.3

1.4

1.5

1.6

Источники текстов задач:

- Петросова Р.А. Дидактический материал по общей биологии: Пособие для учителей биологии/Р.А. Петросова,Н.Н.Пилипенко,А.В.Теремов.Под ред.А.И. Никишова. – М.:»РАУБ – Цитадель».Мн.:ООО» Белфарпост»,1997.
- Муртазин Г.М.Задачи и упражнения по общей биологии:пособие для учителей. – М.: Просвещение,1981.
- Биология.10 класс:поурочные планы по учебнику Д.К. Беляева,П.М.Бородина,Н.Н.Воронцова 2 часть/авт. сост.А.Ю.Гаврилова.-Волгоград:Учитель,2006г

Список источников иллюстраций

- www.idrusogorod.ru –арбуз
- www.24 open.ru –арбуз
- http://igannis.wordpress.com - полидактилия
- www.orangesnow.ru –клубника
- http://agrotorg.net-помидор
- http://www.bashvest.ru-помидор
- http://myfl.ru-львиный - львиный зев
- www.photosigh.ru – ночная красавица
- http://foto.spbland.ru –ночная красавица
- http://ok.ya1.ru- альбинос
- www.nixpena.net- альбинос
- www.nightwish- белая норка
- http://www.zoovet.ru-мышь белая
- www.dezcomfort.ru-серая мышь
- http://www.karlik-krolik.ru-кролик
- http://ib.komisc.ru-норка
- http://macroclub.com.ru-норка

Муниципальное бюджетное образовательное учреждение Петровская средняя общеобразовательная школа Урюпинский район Волгоградская область

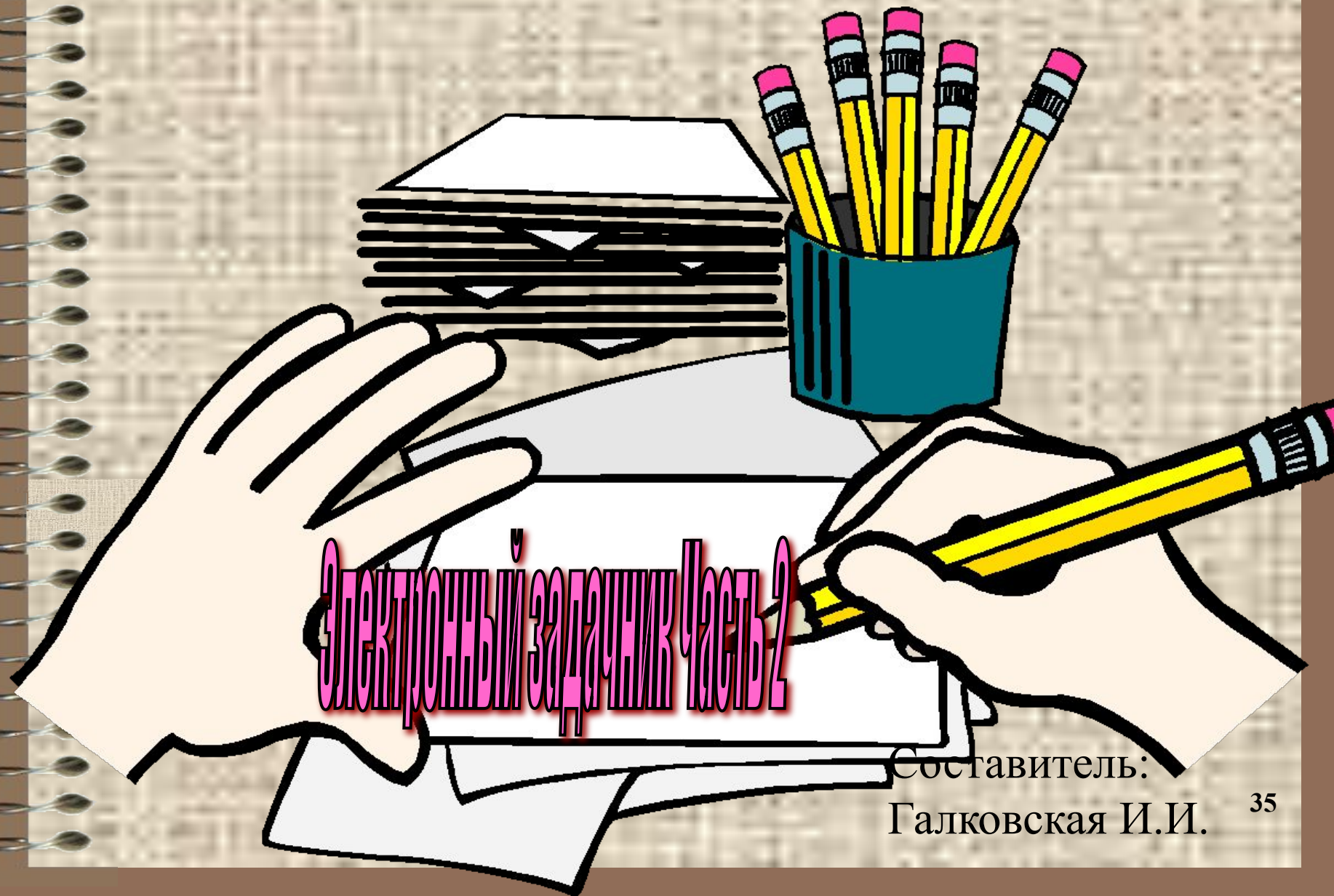

Электронный задачник Часть 2

Составитель:
Галковская И.И.

Содержание (дигибридное скрещивание)

- Задачи с ответами

Задача 2.1
Задача 2.2
Задача2.3
Задача 2.4
Задача 2.5

- Задачи в рисунках

Задача 2.6
Задача 2.7
Задача 2.8
Задача 2.9
Задача 2.10

- Задачи разного содержания:

2.11 2.12 2.13 2.14
2.15

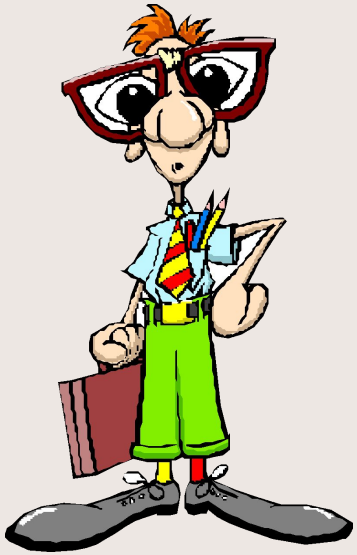

Задача 2.1

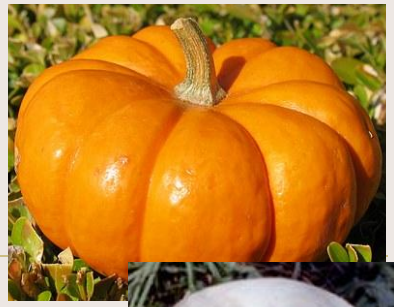

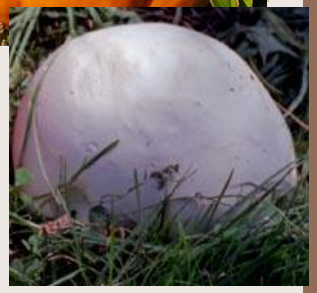

- Тыкву, имеющую желтые плоды дисковидной формы, скрестили с тыквой, у которой были белые шаровидные плоды. Все гибриды от этого скрещивания имели белую окраску и дисковидные плоды. Какие признаки доминируют? Каковы генотипы родителей и потомства?

Задача2.1

Задача 2.2

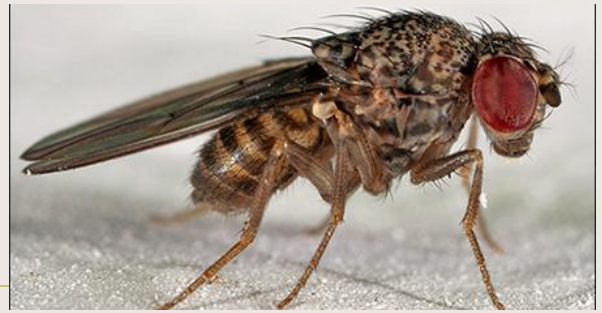

- У дрозофилы серая окраска тела и наличие щетинок – доминантные признаки, которые наследуются независимо. Какое потомство следует ожидать от скрещивания желтой самки без щетинок с гетерозиготным по обоим признакам самцом?

Задача 2.2

Задача 2.3

- Нормальный рост у овса доминирует над гигантизмом, а раннеспелость – над позднеспелостью. Гены обоих признаков находятся в разных парах хромосом. Какими признаками будут обладать гибриды, полученные от скрещивания гетерозиготных по обоим признакам родителей? Каков фенотип родительских особей?

Задача 2.3

Задача 2.4

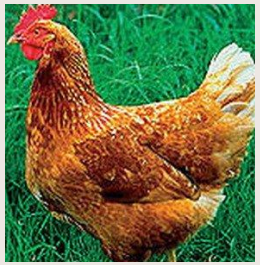

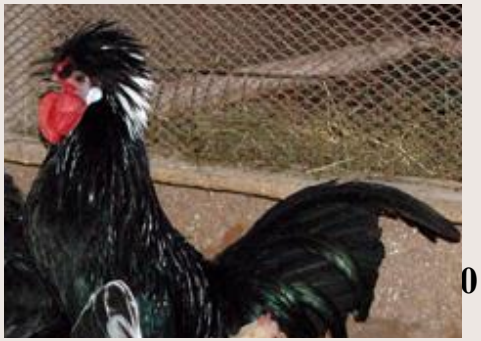

- При скрещивании черного петуха без хохла с бурой хохлатой курицей все потомство оказалось черным и хохлатым. Определите генотипы родителей и потомства. Какие признаки являются доминантными? Какой процент бурых без хохла цыплят получится в результате скрещивания между собой гибридов первого поколения?

Задача 2.4

Задача 2.5

- Глаукома(заболевание глаз) имеет две формы: одна форма определяется доминантным геном, а другая – рецессивным. Гены расположены в разных хромосомах. Какова вероятность рождения больного ребенка в семье: а)где оба супруга страдают разными формами глаукомы и гомозиготны по обеим парам генов; в) где оба супруга гетерозигоны по обеим парам генов?

Задача 2.5

Задача 2.6

P: 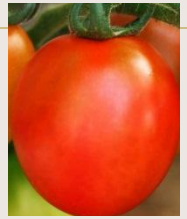 X 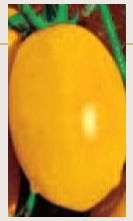

F_1: 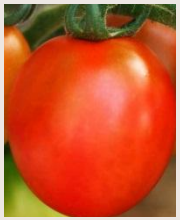 X 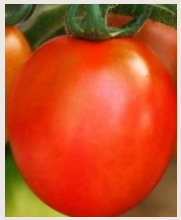

100%

F_2: 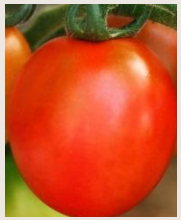 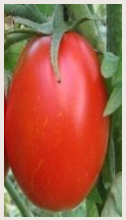 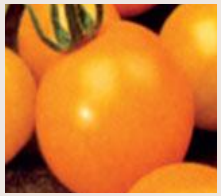 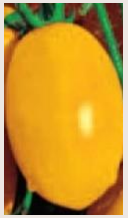

58% 17% 19% 6%

- 1.Какие признаки окраски и формы плода томата(красная или желтая, шаровидная или грушевидная) доминируют?
- Каковы генотипы родителей и гибридов первого и второго поколений?

Задача 2.6

Задача 2.7

P: 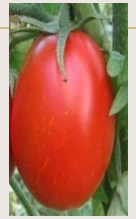 X 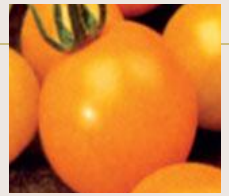

F_1: 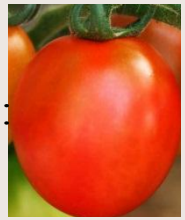 X 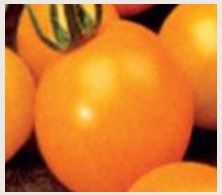 X 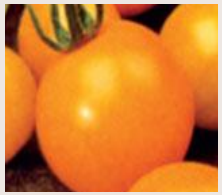

50% 50%

F_2: 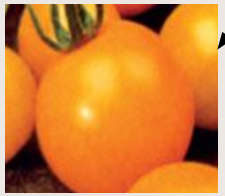 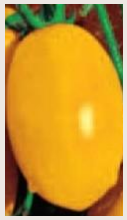

75% 25%

- 1.Какие признаки окраски и формы плода томата(красная или желтая, шаровидная или грушевидная) доминируют?
- Каковы генотипы родителей и гибридов первого и второго поколений?

Задача 2.7

Задача 2.8

P: 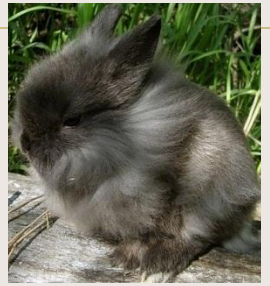 x 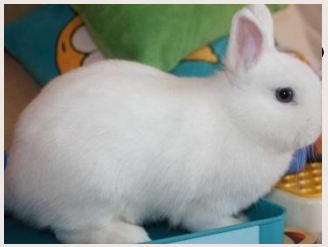

F_1: 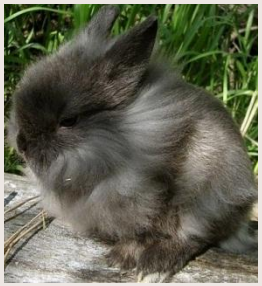

100%

F_2: 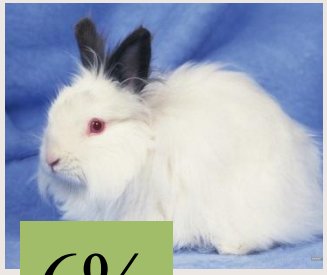

6%

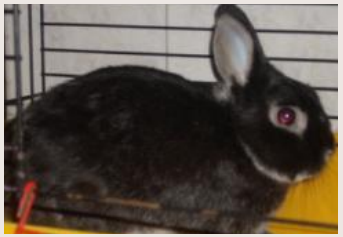

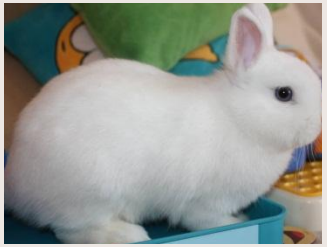

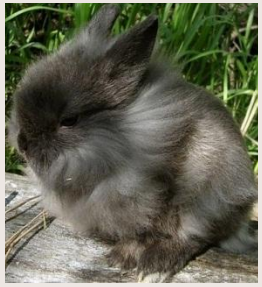

- Какие признаки – темная или белая, гладкая или мохнатая шерсть доминируют?
- Каковы генотипы родителей и потомства?

Задача 2.8

Задача 2.9

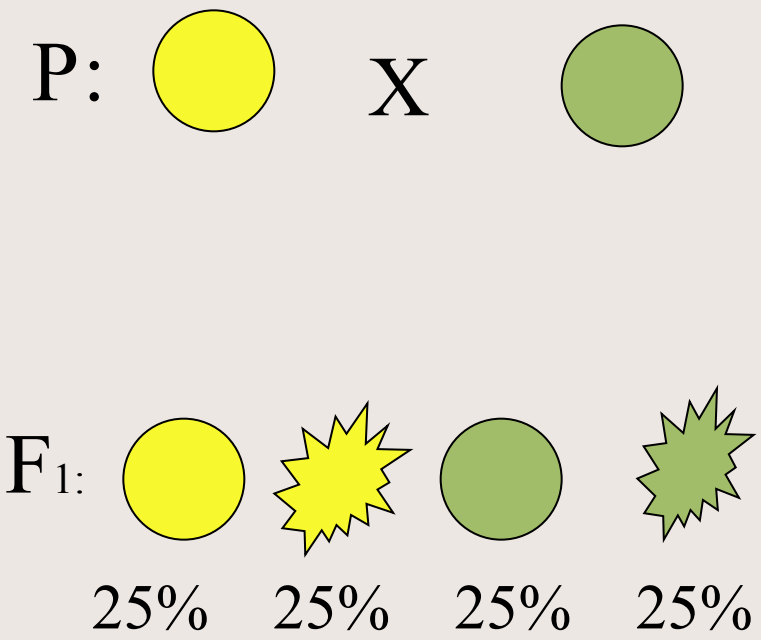

- Каковы генотипы родительских растений гороха и гибридов первого поколения, если желтая окраска семян доминирует над зеленой ,а морщинистые семена - рецессивный признак?
- Почему уже в первом поколении произошло расщепление признаков?
- Напиши схемы скрещивания.

Задача 2.9

Задача 2.10

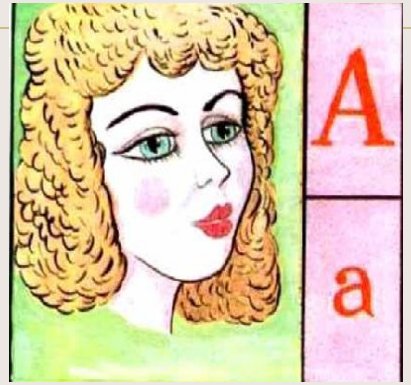

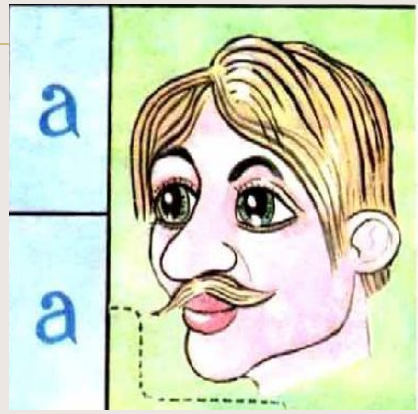

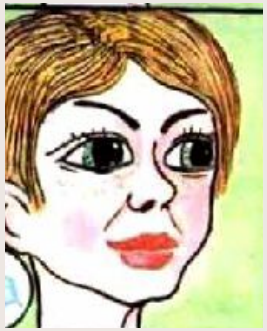

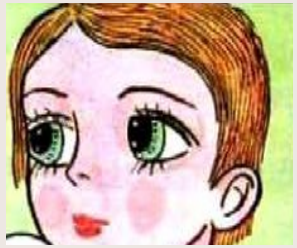

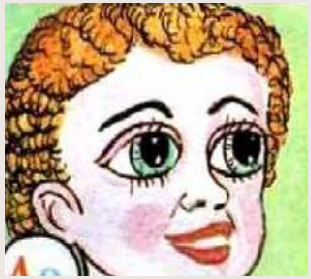

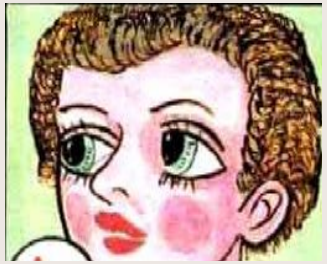

- Составьте задачу, используя рисунок.
- Составьте схемы скрещивания.

Задача 2.10

Задача 2.11

- У человека свободная мочка уха (А) доминирует над несвободной, а подбородок с треугольной ямкой (В) - над гладким подбородком. У мужчины - несвободная мочка уха и подбородок с треугольной ямкой, а у женщины – свободная мочка уха и гладкий подбородок. У них родился сын с несвободной мочкой уха и гладким подбородком.
- a) Сколько типов гамет образуется у мужчины?
- b) Сколько разных фенотипов может быть у детей в этой семье?
- c) Сколько разных генотипов может быть у детей в этой семье?

Задача 2.11

Задача 2.12

- Мохнатую белую морскую свинку, гетерозиготную по первому признаку, скрестили с таким же самцом. Определите численное соотношение расщепления потомства по генотипу и фенотипу.

Задача2.12

Задача 2.13

- У человека некоторые формы близорукости доминируют над нормальным зрением, а карий цвет глаз - над голубым. Какое потомство можно ожидать от брака близорукого кареглазого мужчины с голубоглазой женщиной с нормальным зрением? Определите все возможные генотипы родителей и потомства.

Задача 2.13

Задача 2.14

- Полидактилия (многопалость) и отсутствие малых коренных зубов передаются, как доминантные признаки. Гены этих признаков находятся в разных парах хромосом. Какова вероятность рождения детей без аномалий в семье, где оба родителя страдают обеими болезнями и гетерозиготы по этим парам генов?

Задача2.14

Задача 2.15

- У томатов круглые плоды (А) доминируют над грушевидными, а краснаяокраска плодов (В) - над желтой. Растения с круглыми красными плодами скрестили с растением, обладающим грушевидными желтыми плодами. В потомстве все растенияпринесли круглые красные плоды.
- a) Какими цифрами отмечены ниже генотипы родителей?
- b) Какими цифрами отмечены ниже генотипы гибридов?
- c) Сколько типов гамет образует гибридное растение?
- d) Какое расщепление по фенотипу должно быть в потомстве, если растение с грушевидными желтыми плодами скрестить с дигетерозиготным (по этим признакам) растением?

Задача2.15

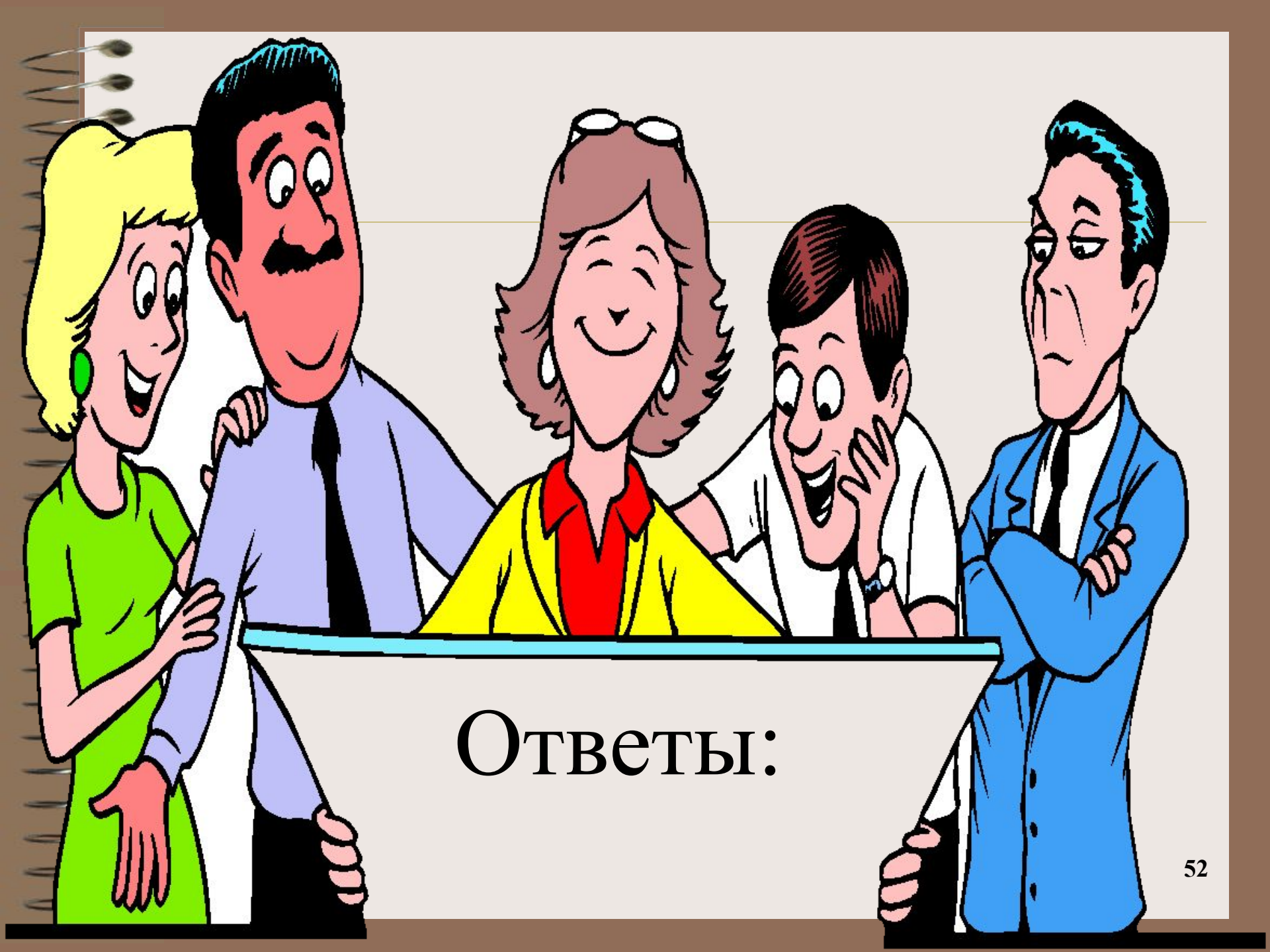

Ответы:

Задача 2.1

Р:ААВВ, аавв; потомство АаВв;
белая окраска и дисковидная форма доминируют

Р:ааВВ,ААвв; потомство АаВв; белая окраска и Дисковидная форма доминируют.

Задача 2.2

1) 25% серых, без щетинок;
   25% серых, со щетинками;
   25% желтых, со щетинками;
   25% желтых, без щетинок.

2) 50% серые, со щетинками;
   25% серые без щетинок;
   25% желтых без щетинок.

3) 50% серых без щетинок;
   50% желтых со щетинками.

Задача 2.3

1)Р - гигантские раннеспелые;
9 норм.раннесп., 3 норм.позднесп., 3гигант.раннесп.,
1 гигант.позднесп.;

2) Р – норамльные раннеспелые;
9 норм.раннесп., 3 норм.позднесп., 3гигант.раннесп.,
1 гигант.позднесп.;

3)Р – нормальные позднеспелые;
9 гигант.раннесп., 3гигантск. позднесп.,
3 нормальн. раннесп., 1 норм. позднесп.;

Задача 2.4

- 1) доминантные: черный цвет и наличие хохла; бурых без хохла цыплят 6%; генотипы Р – ааВВ, ААвв; первого поколения – АаВв.

2)Доминантные: бурый цвет и отсутствие хохла;
бурых без хохла цыплят – 75%; генотипы Р – ААВВ, аавв;
первого поколения – 25% черных без хохла;
25% черных с хохлом; 25% бурых с хохлом;
25% черных без хохла.

Задача 2.5

1) а) 50% больных детей; в)19% больных детей.

2) а)100% больных детей; в) 81% больных детей.

3) а)75% больных детей; в) 25% больных детей.

Молодец!

Подумай!

2.1	2.2	2.3	2.4	2.5

Неправильно!

2.1 2.2 2.3 2.5

Источники текстов задач:

- Петросова Р.А. Дидактический материал по общей биологии: Пособие для учителей биологии/Р.А. Петросова,Н.Н.Пилипенко,А.В.Теремов.Под ред.А.И. Никишова. – М.:»РАУБ – Цитадель».Мн.:ООО» Белфарпост»,1997.
- Муртазин Г.М.Задачи и упражнения по общей биологии:пособие для учителей. – М.: Просвещение,1981.
- Биология.10 класс:поурочные планы по учебнику Д.К. Беляева,П.М.Бородина,Н.Н.Воронцова 2 часть/авт. сост.А.Ю.Гаврилова.-Волгоград:Учитель,2006г

Список источников иллюстраций

- www.babyblog.ru-www.babyblog.ru-тыква- дисковидная
- httphttp://http://likonsta.ucoz.ru – белая тыква
- httphttp://http://www.savepics.net –кролик черный
- httphttp://http://mego-oboi.ru – белый кролик
- httphttp://http://www.zootorg.com – черный кролик
- httphttp://http://brilliantcavy.ucoz.ru – кролик
- httphttp://http://www.fermer.ru- черный петух
- httphttp://http://pda.compulenta.ru – дрозофила
- httphttp://http://eco - farmstead.com – курица
- httphttp://http://www.solnsad.ru – помидоры желтые
- httphttp://http://vseproogord.ru – помидоры красные
- httphttp://http://www.pl.al-biz.info – помидоры красные