Урок математики во 2 Г классе

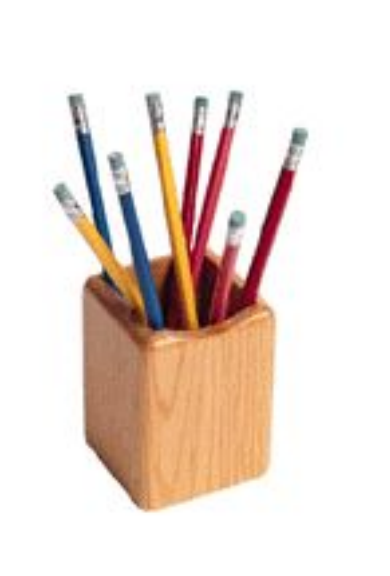

« Площадь фигуры »

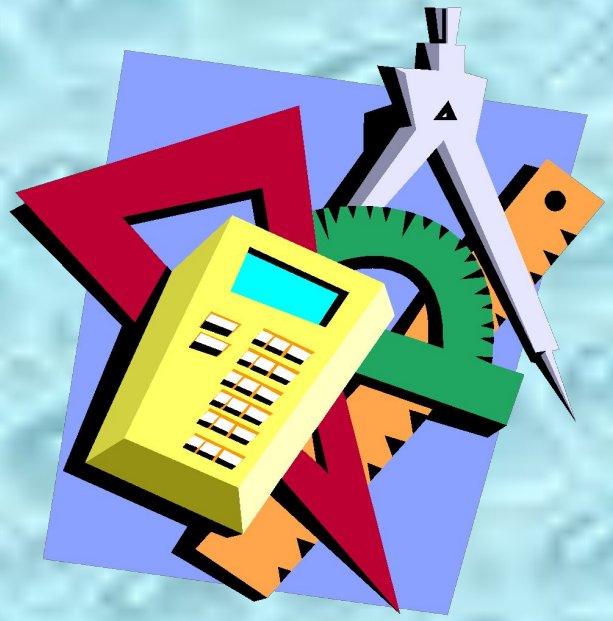

Учитель:
Кутепова Ольга Игоревна

Вы нас узнали ?

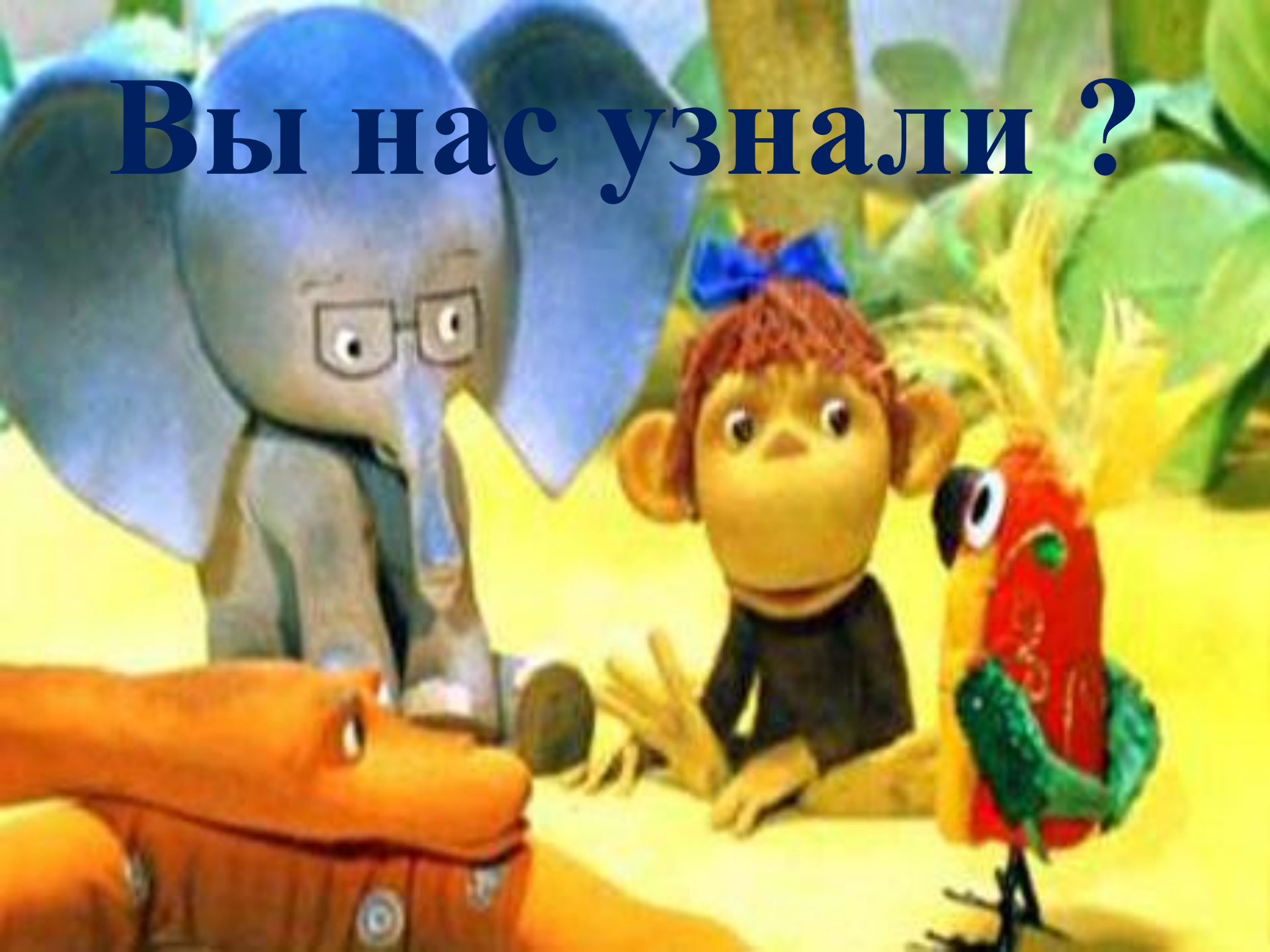

Математический диктант

15+27	ч	30-21	л
15-8	е	20+40	н
16+5	и	20-18	в
10+46	и	100-2	ы

- 2, 7, 9, 21,42,56,60,98

величины

Величины

Объём

Длина

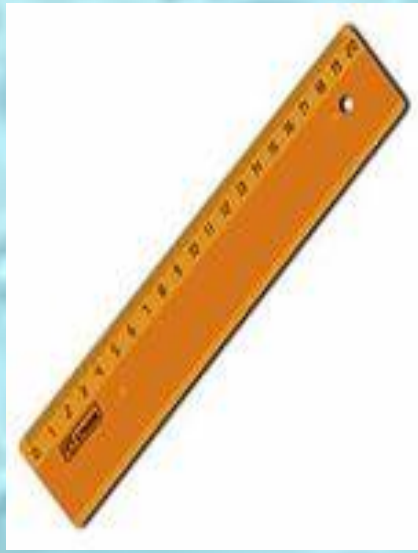

Масса

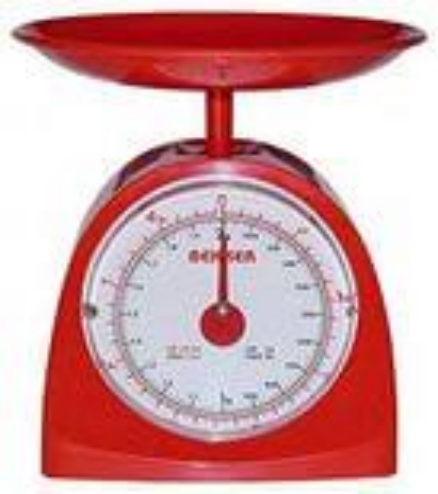

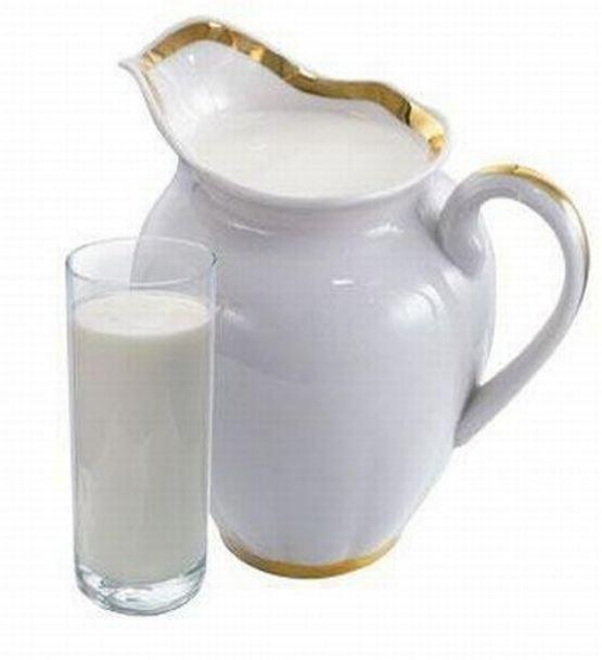

Повторяем единицы измерения величин

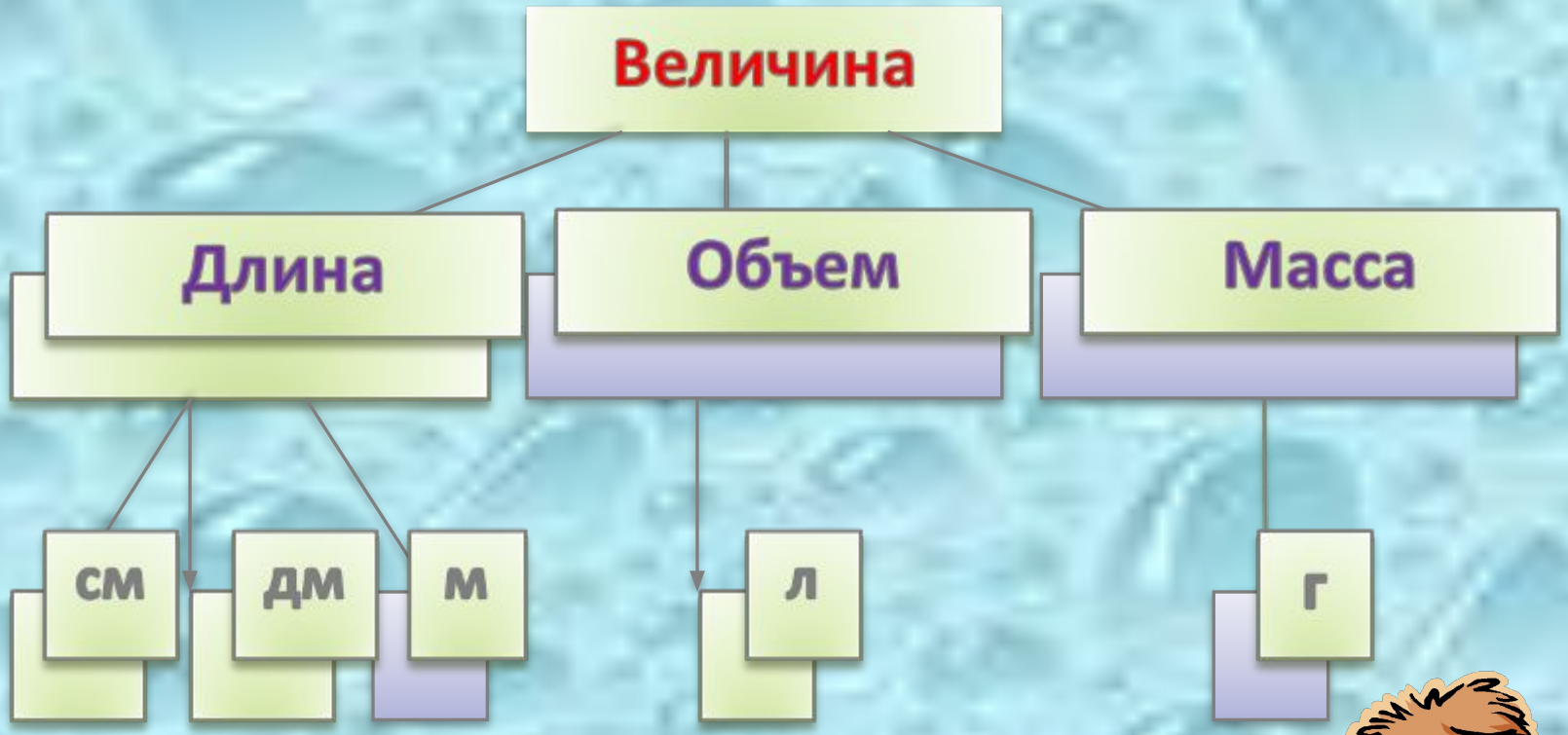

Думайте вместе!

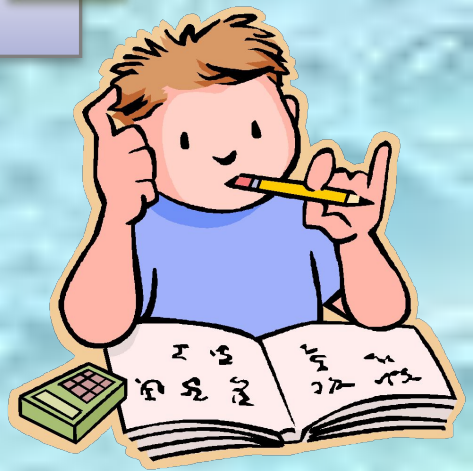

Способы измерения величин

« на глаз »

наложением

с помощью измерений

Работа в парах

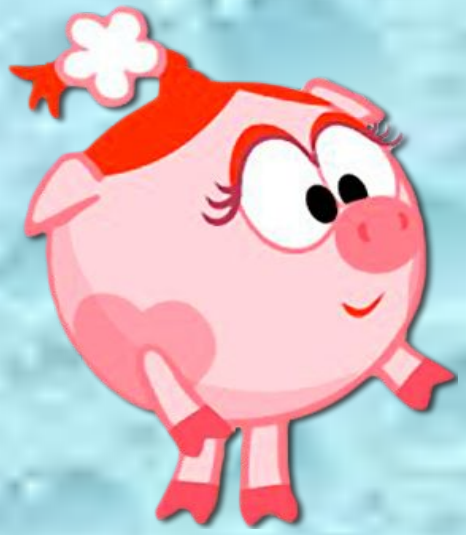

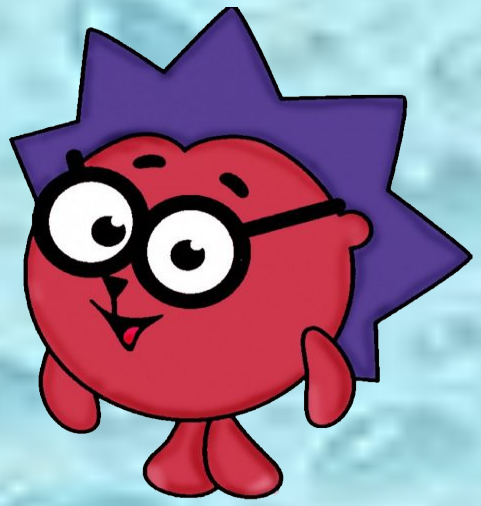

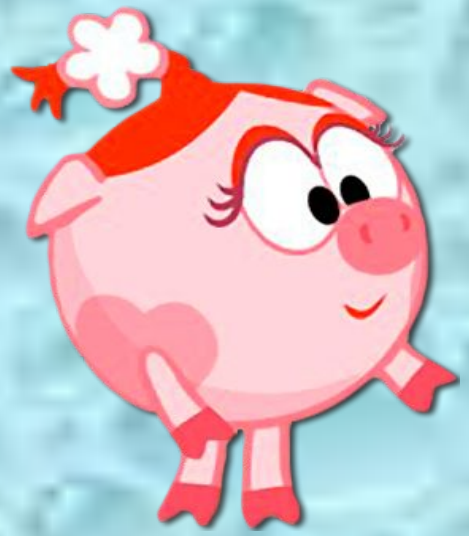

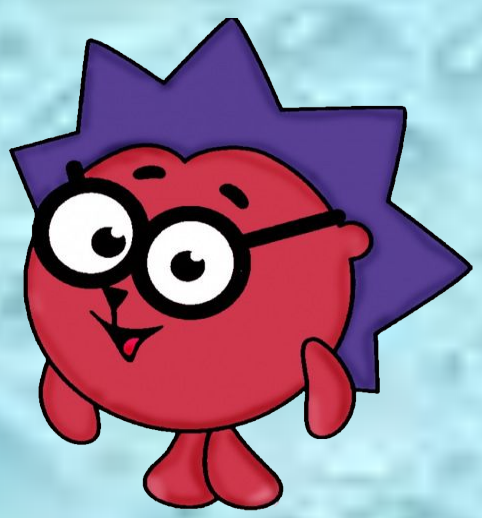

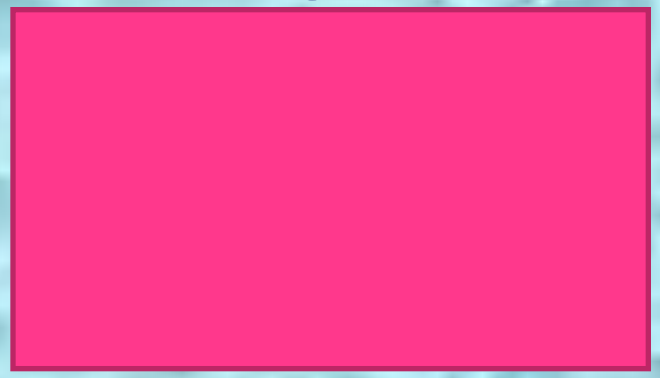

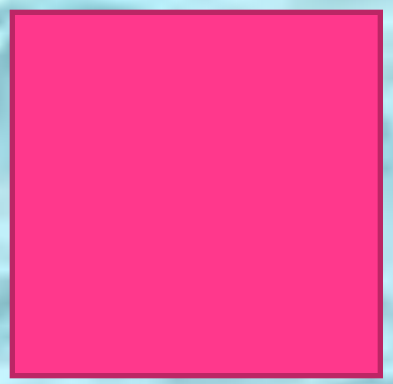

5

3

4

P = (5 + 3) x 2

P = 4 x 4

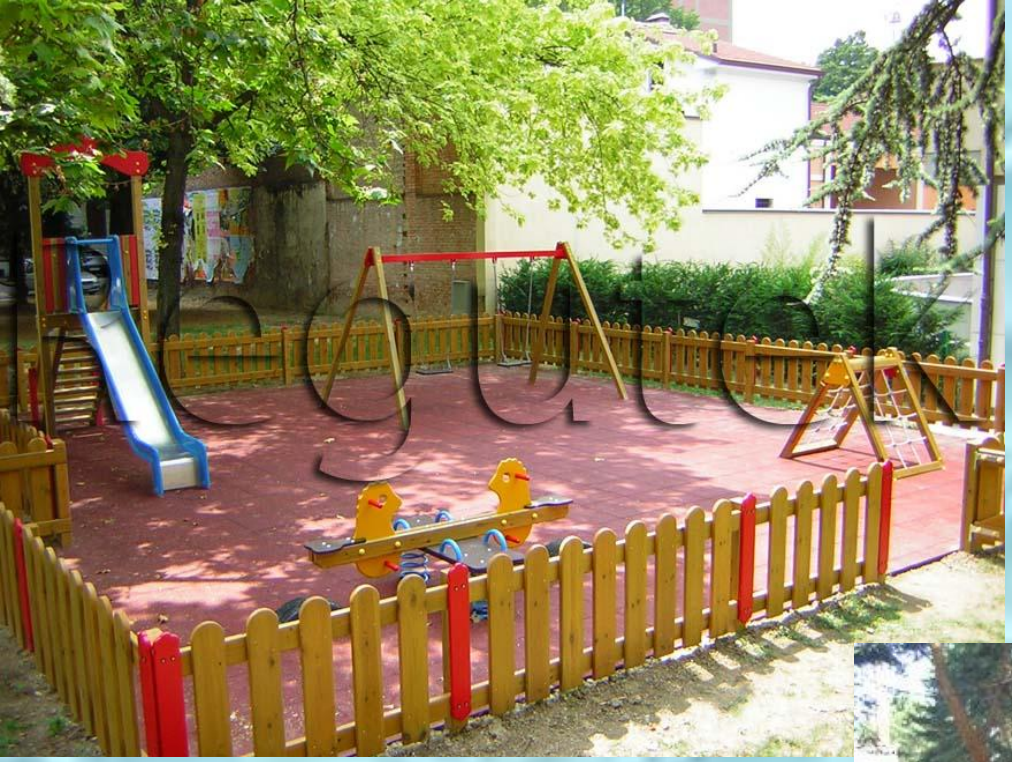

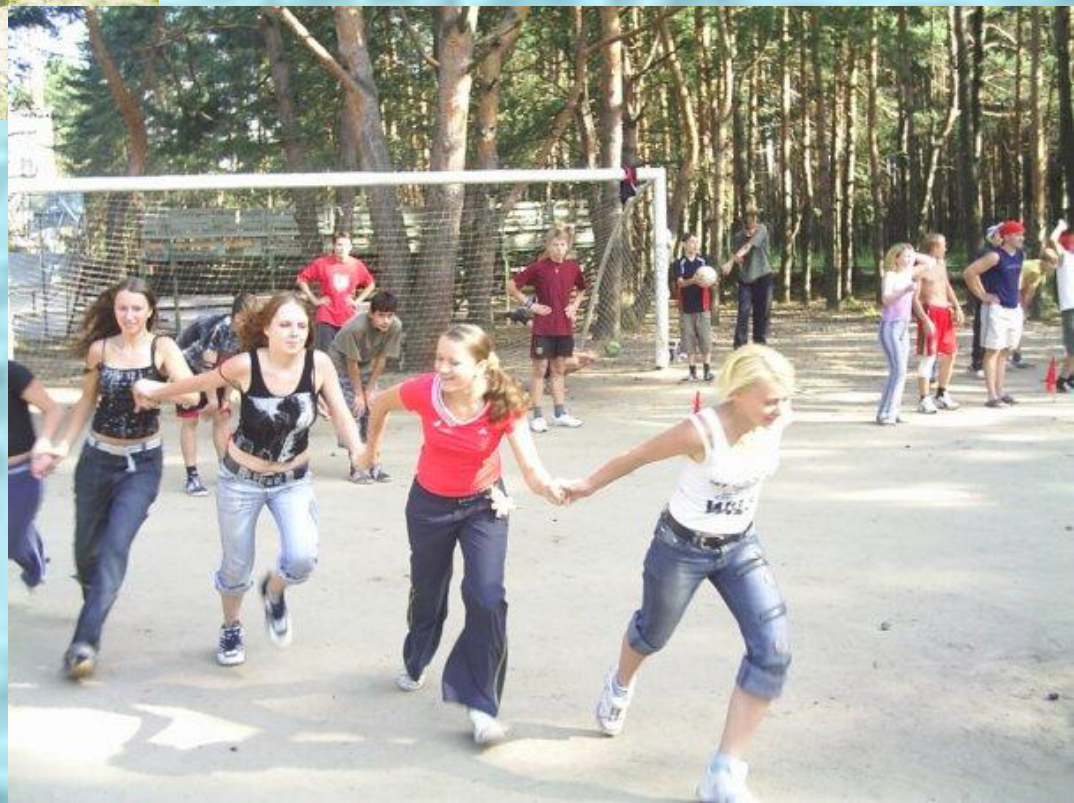

Тема урока
« Площадь фигур »

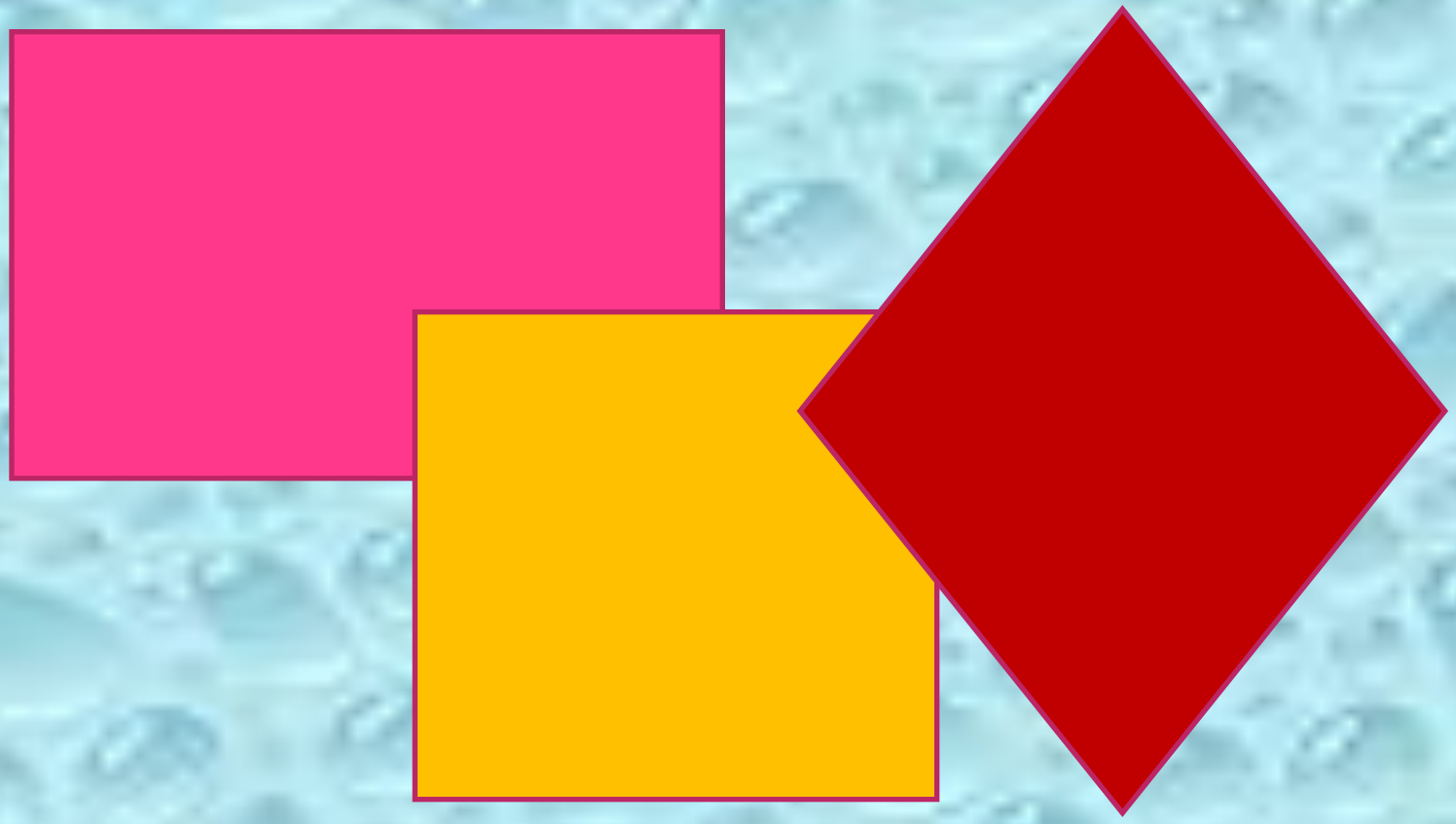

ПЛОЩАДЬ -

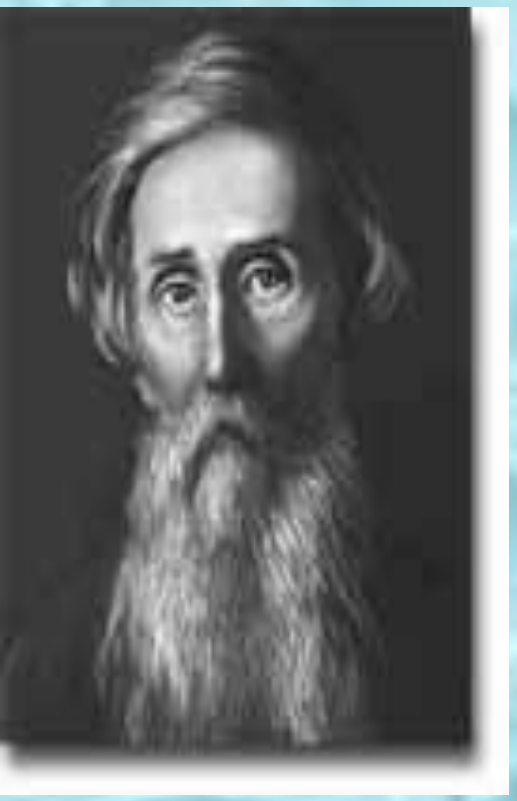

это величина, которая указывает, сколько места занимает фигура на плоскости

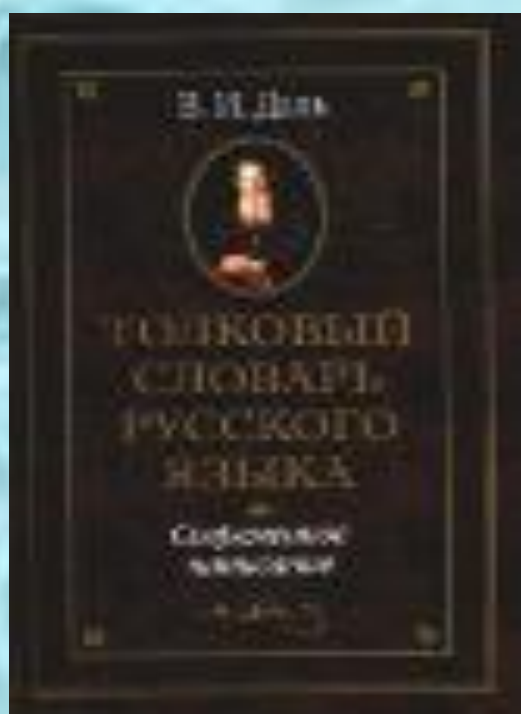

История площади

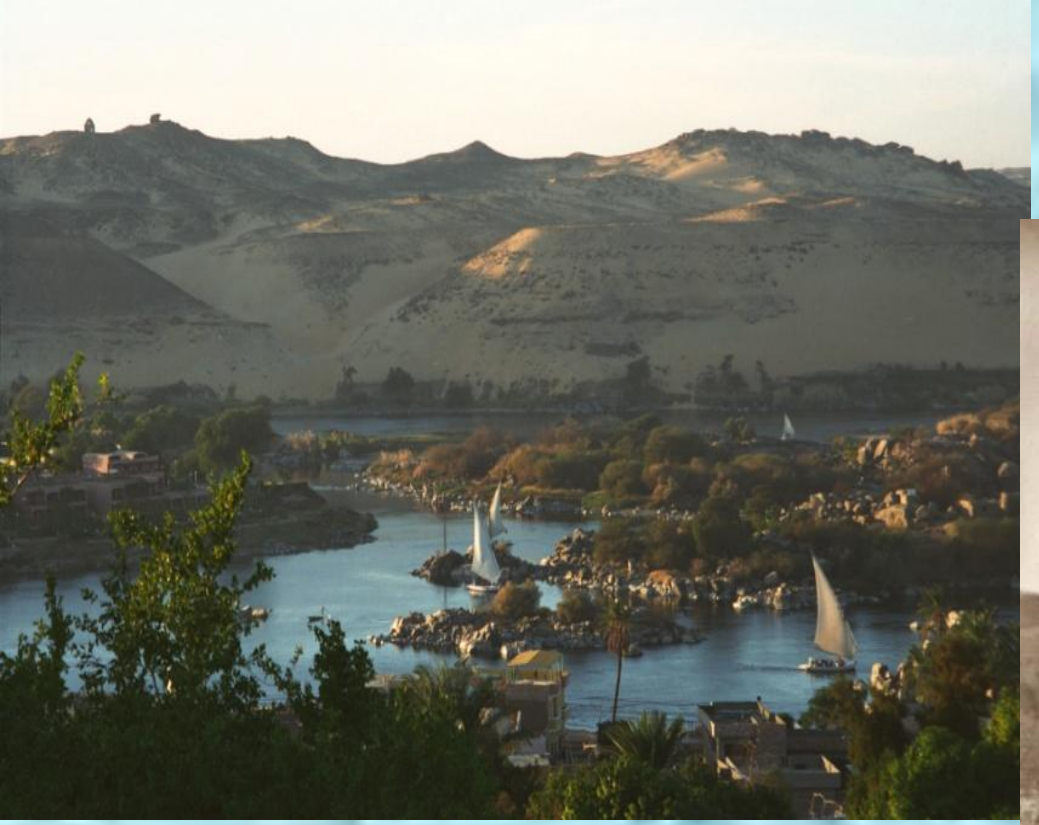

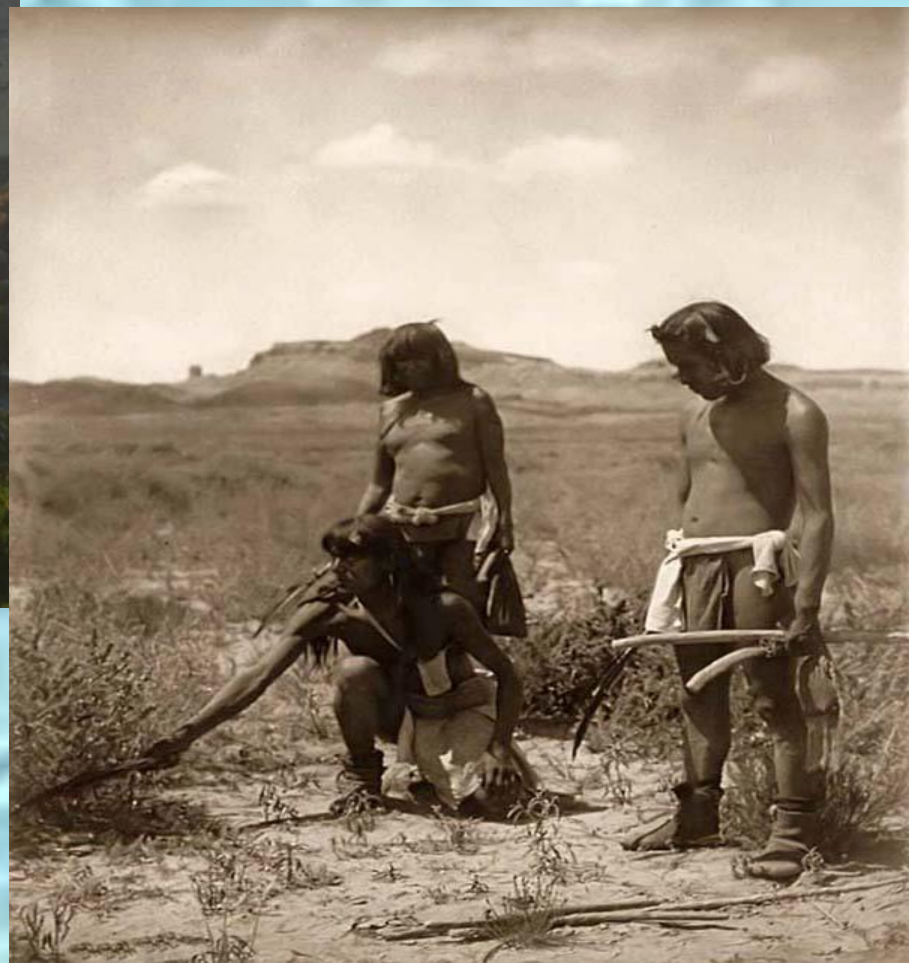

Чей участок больше ?

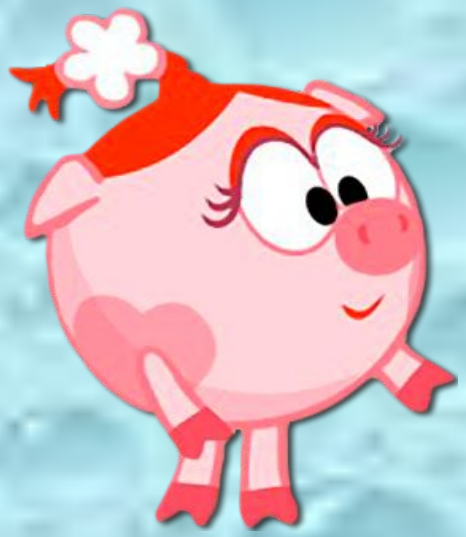

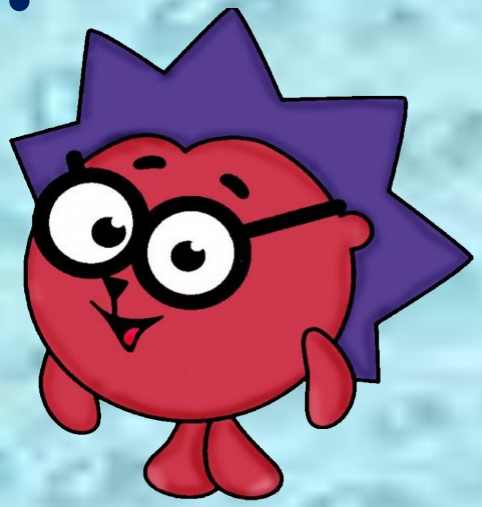

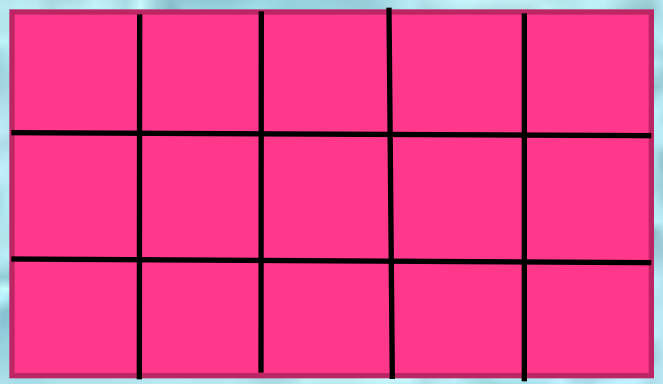

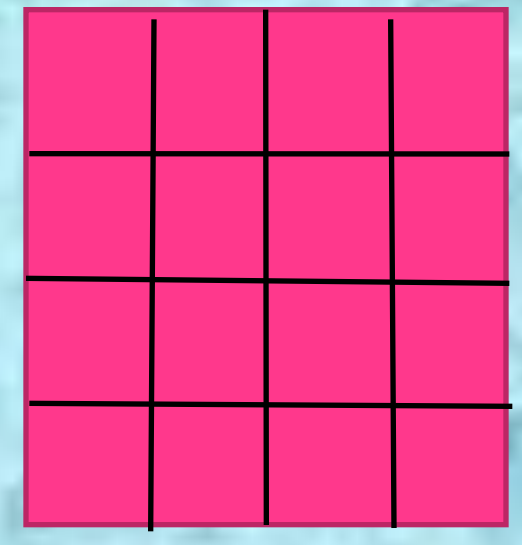

Работа с учебником

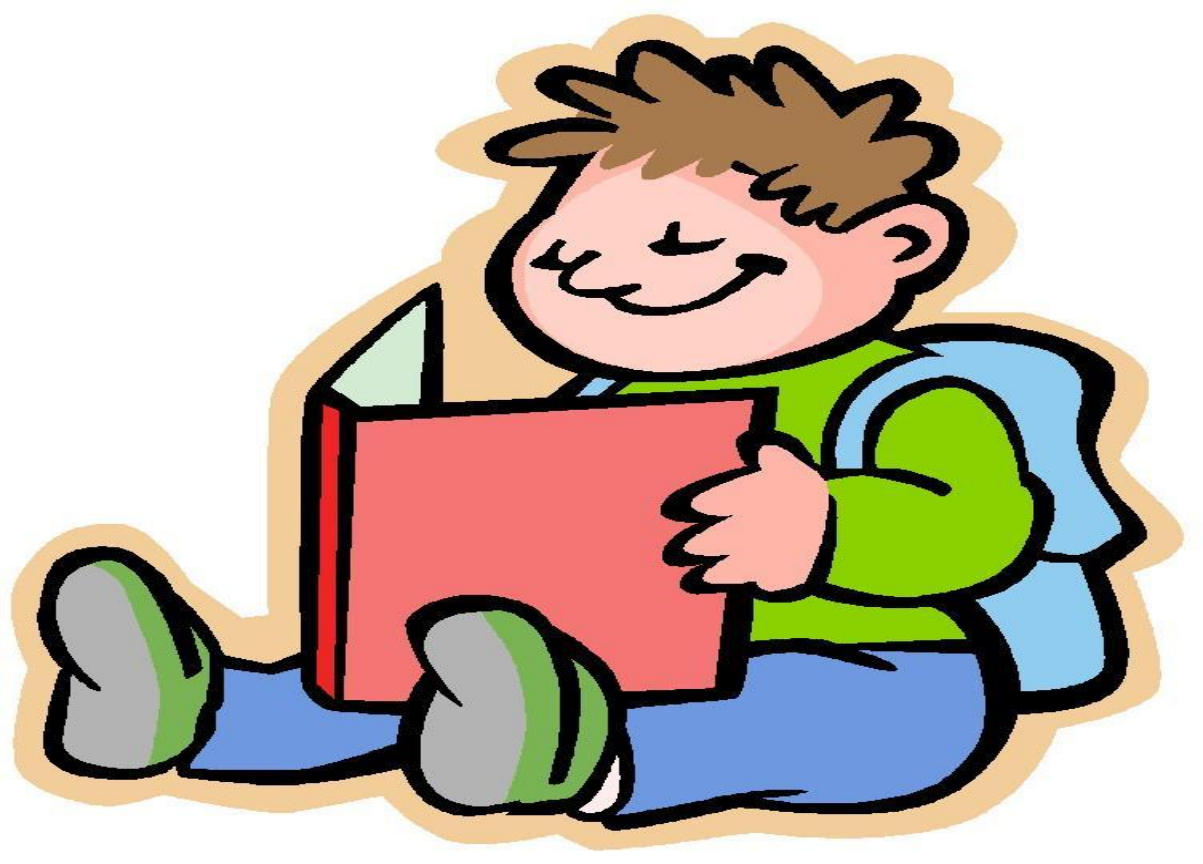

На зарядку

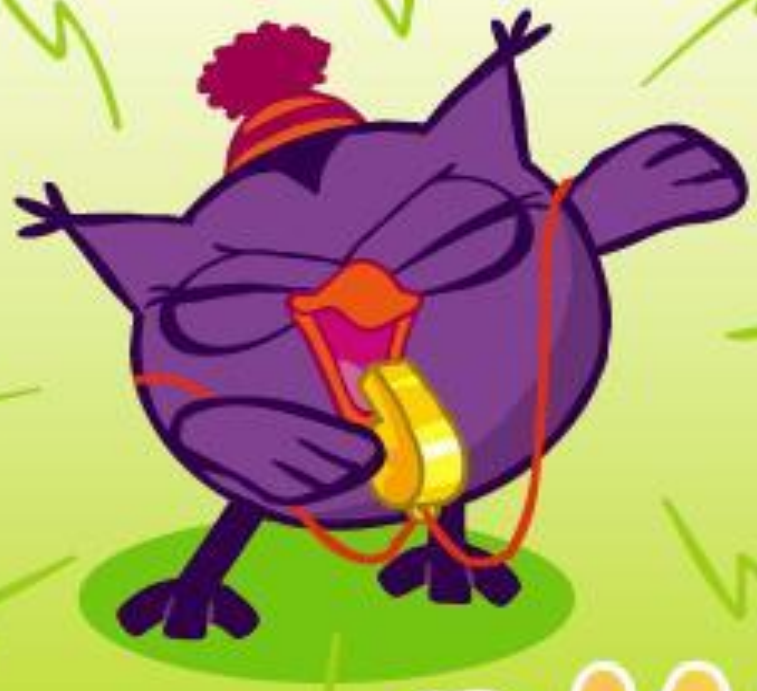

становись!

Практическая работа

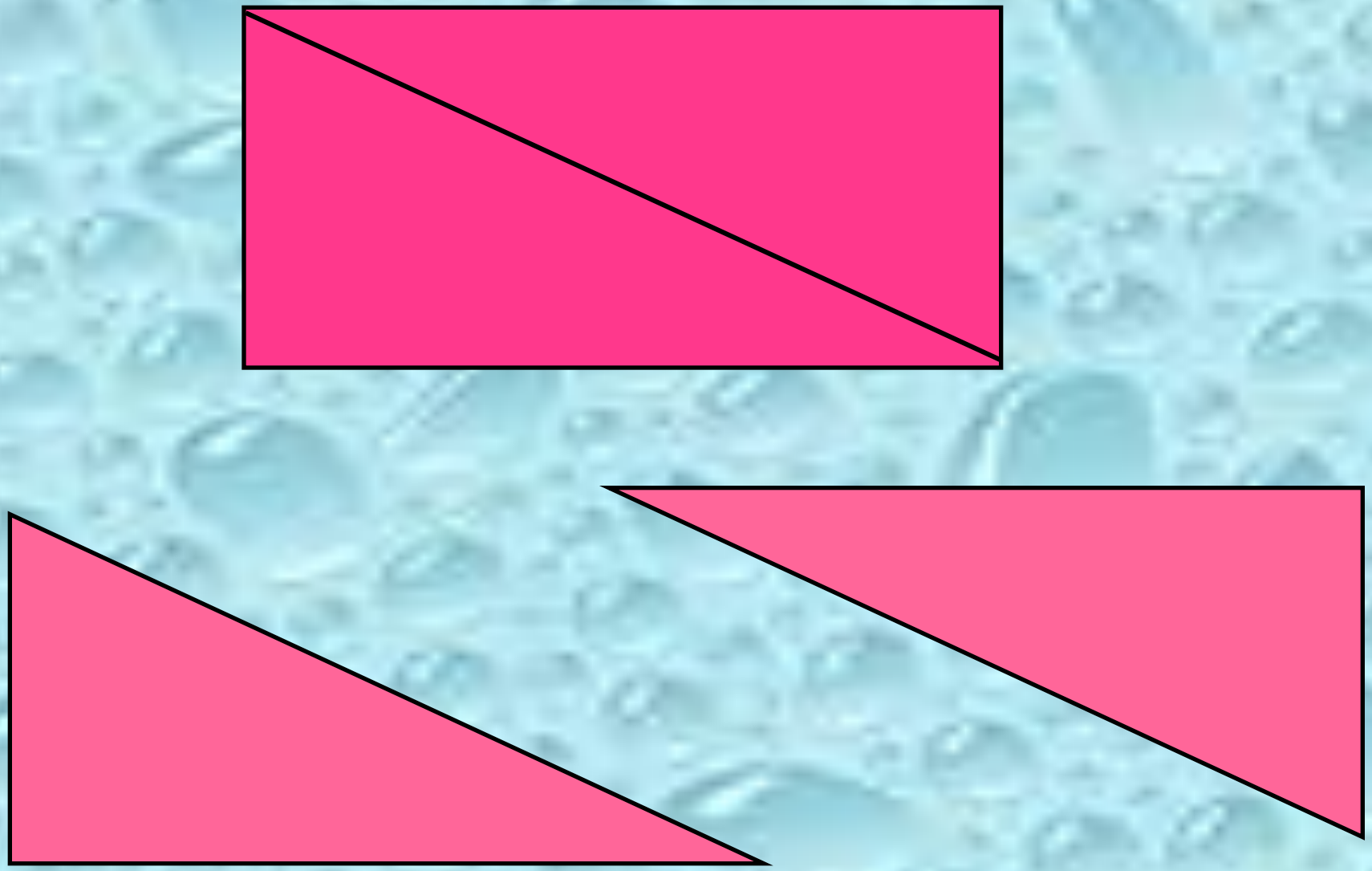

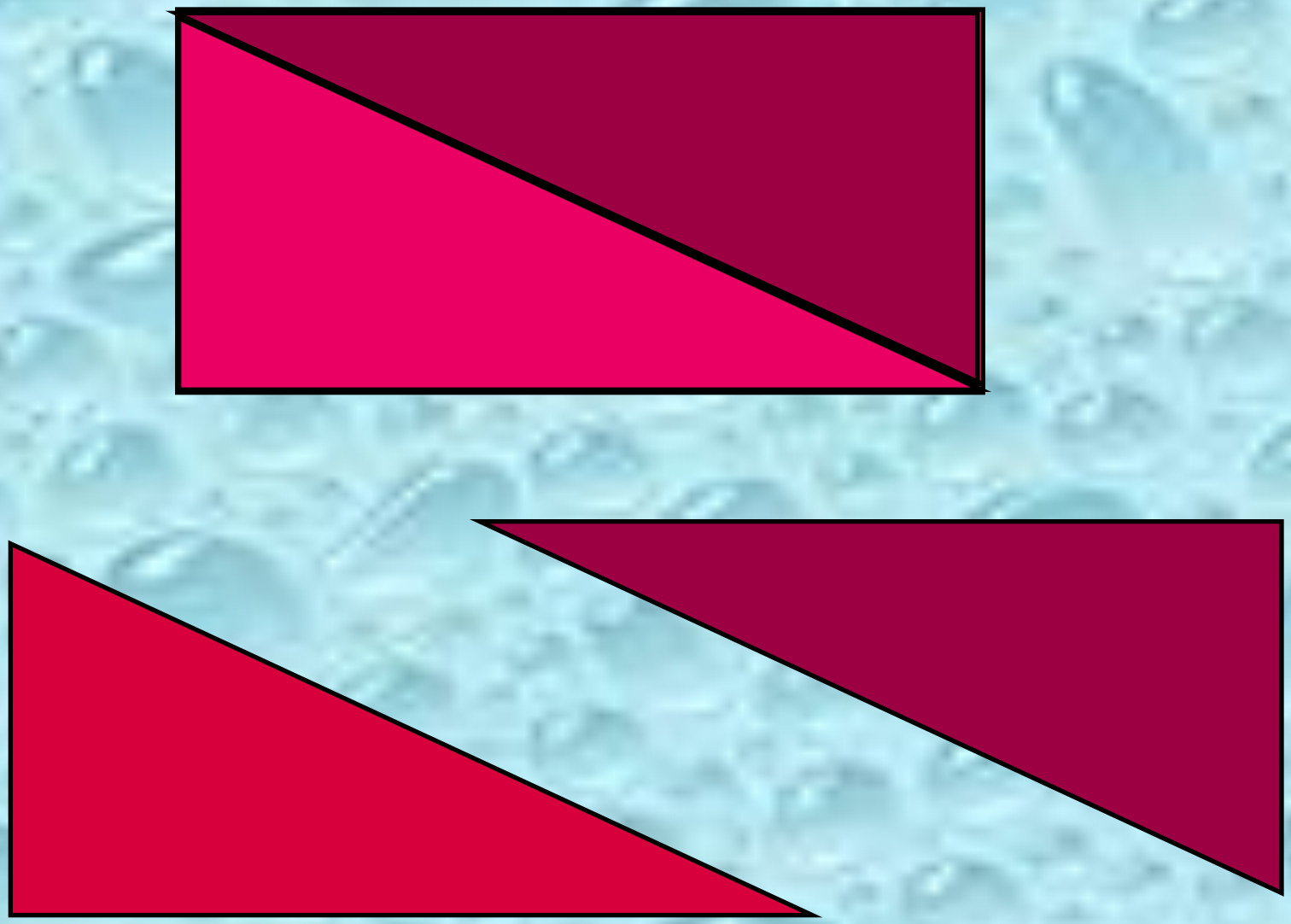

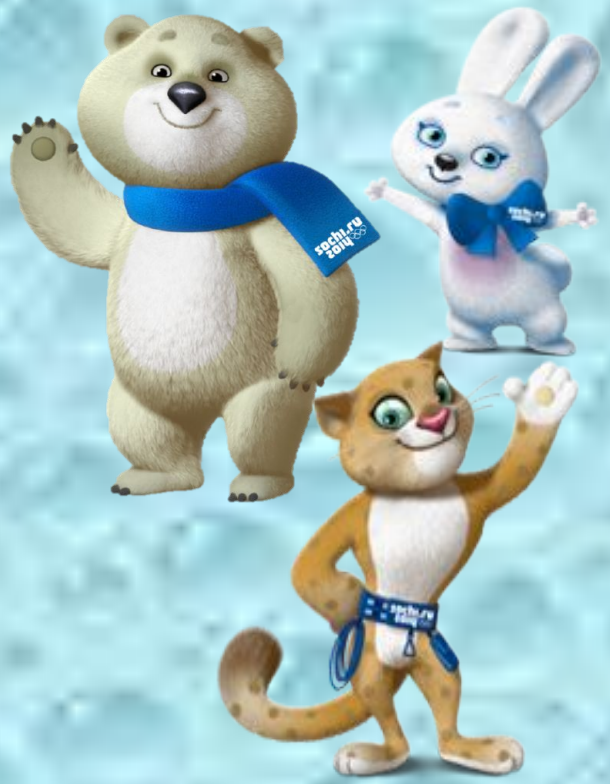

Реши задачу

Барсик обежал площадь больше Зайки, а Белый медведь больше, чем зайка, но меньше, чем Барсик.
Кто обежал площадь больше всех?

2	1	3

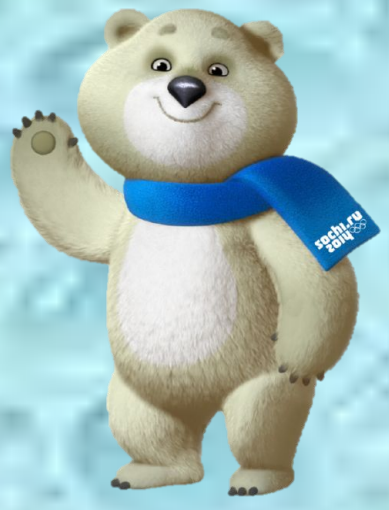

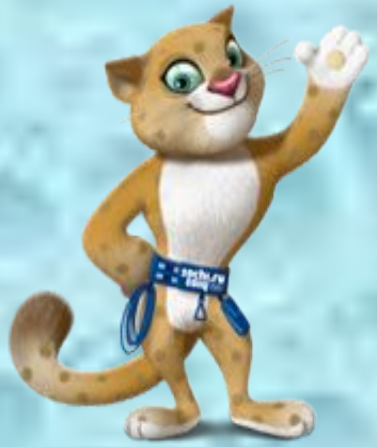

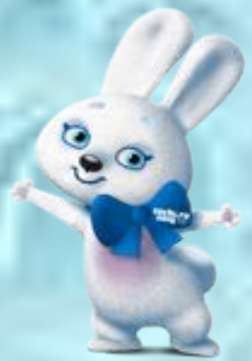

2

1

3

Рефлексия

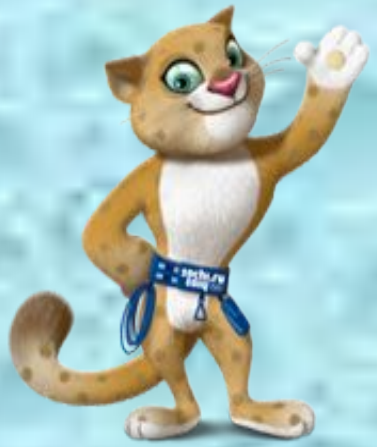

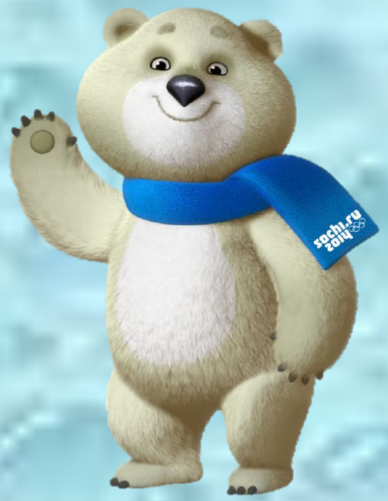

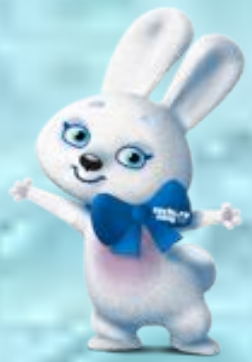