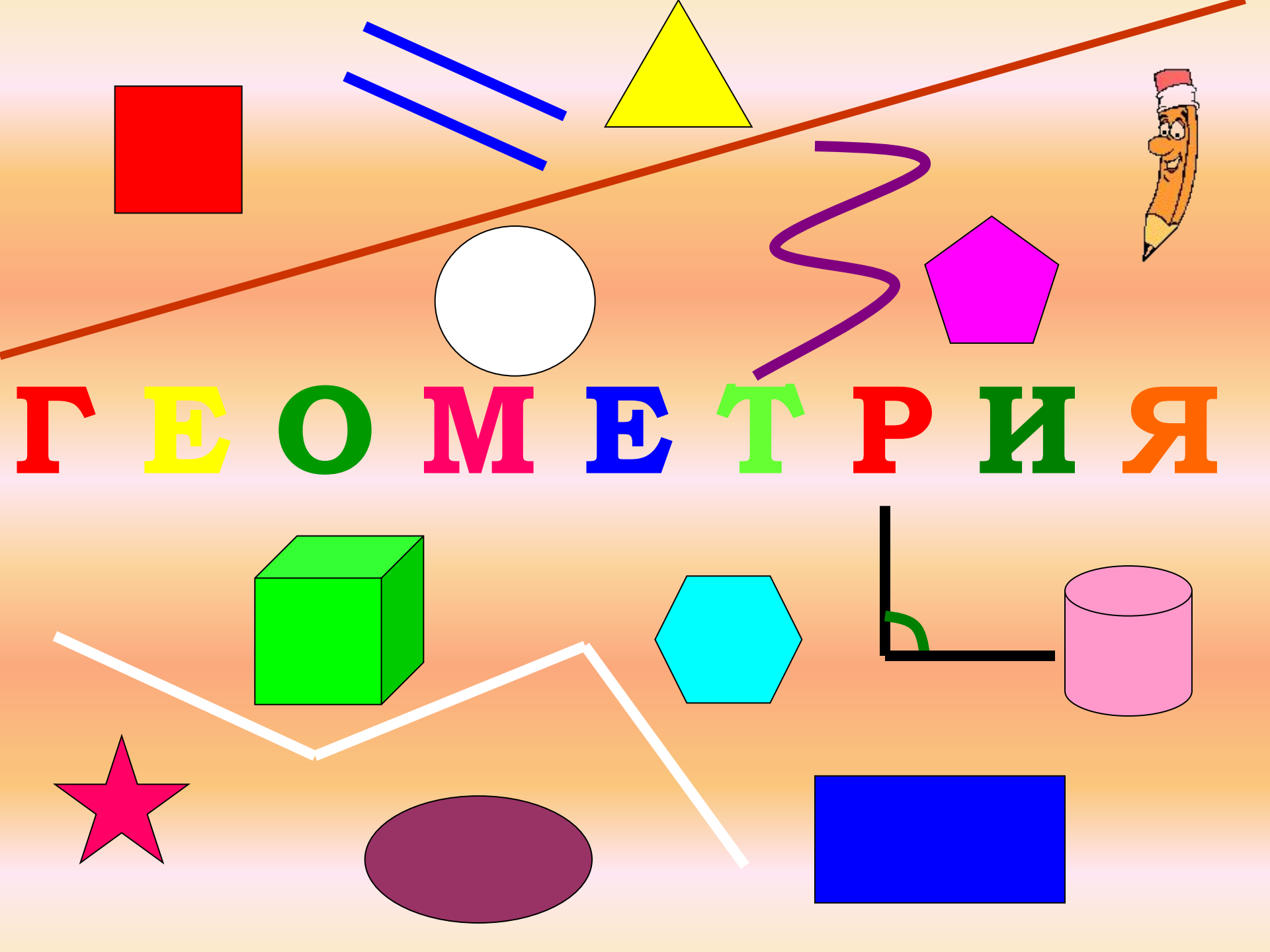
ГЕОМЕТРИЯ

ГЕОМЕТРИЧЕСКИЕ ФИГУРЫ

Самая главная геометрическая фигура

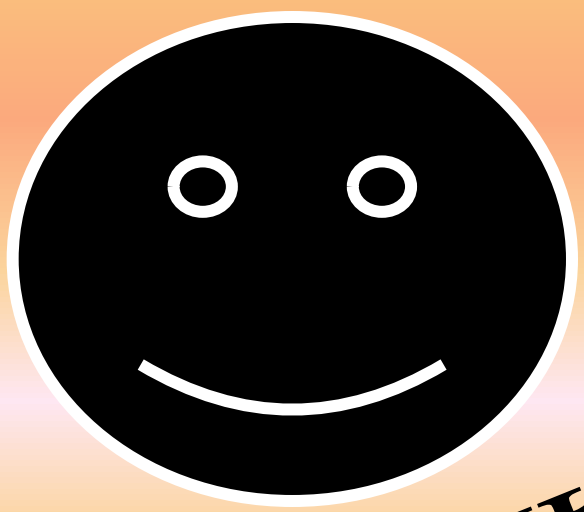

Точка

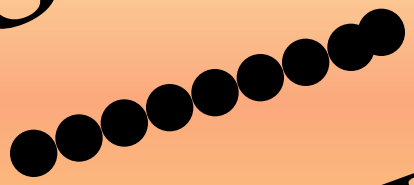

Линия

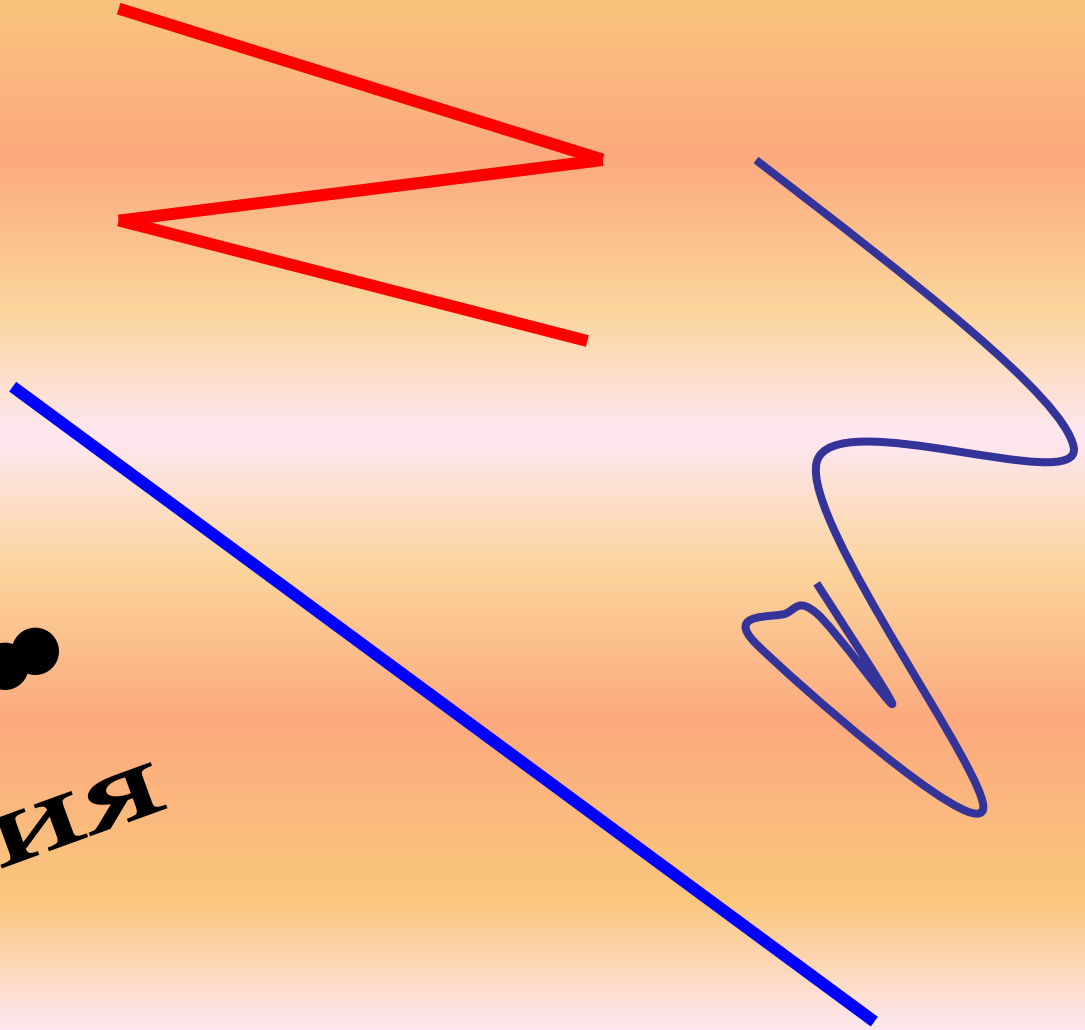

Любая линия состоит из множества точек

прямая линия

луч

луч

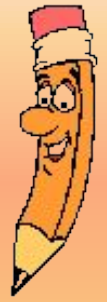

отрезок

ГЕОМЕТРИЧЕСКИЕ ФИГУРЫ

ГЕОМЕТРИЧЕСКИЕ ФИГУРЫ

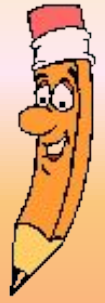

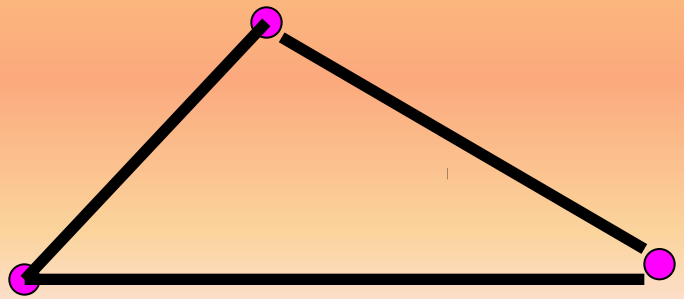

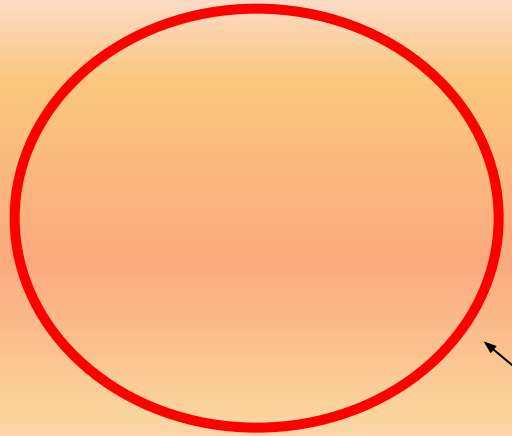

Замкнутая линия

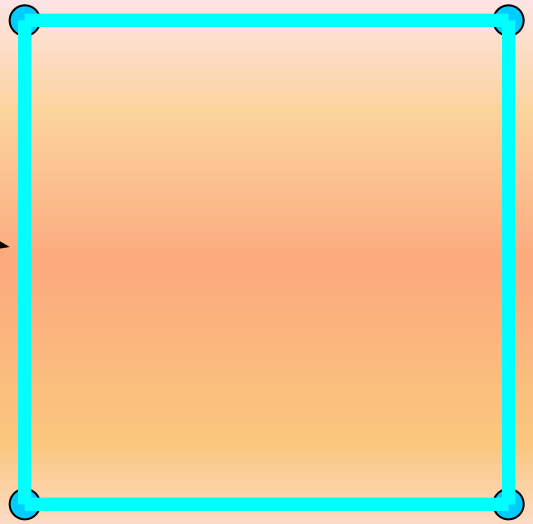

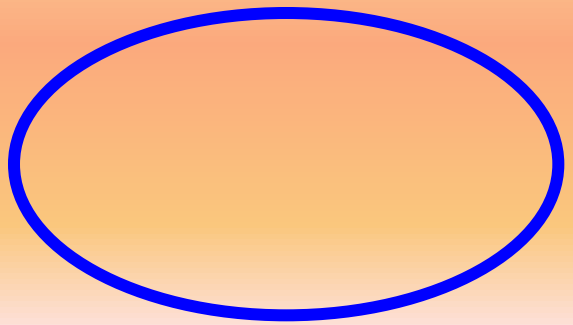

Из отрезков

окружность

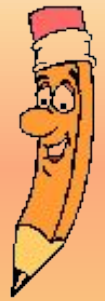

к р у г

У круга есть одна подруга.
Знакома всем её наружность.
Она идёт по краю круга
И называется – окружность.

ГЕОМЕТРИЧЕСКИЕ ФИГУРЫ

Два луча, выходящие из одной точки

УГОЛ

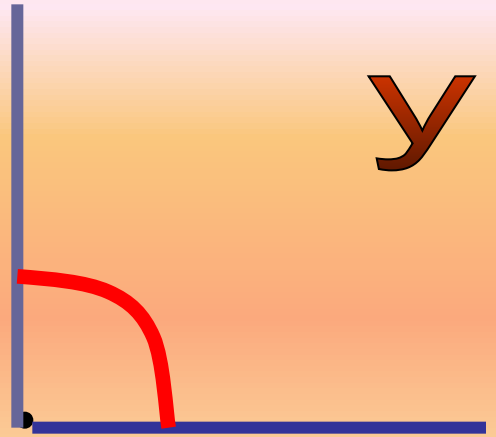

прямой

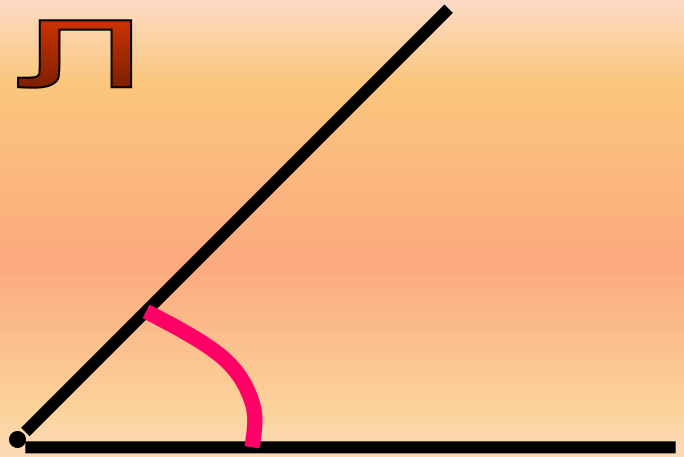

острый

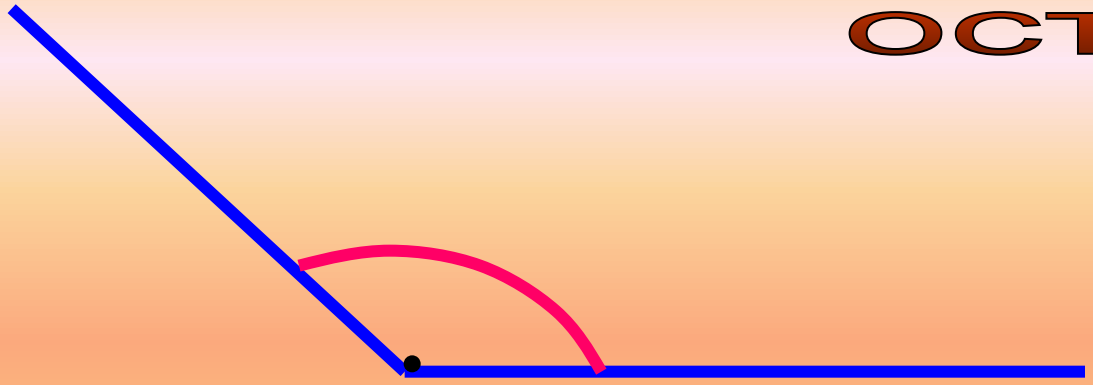

тупой

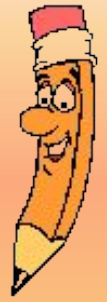

ГЕОМЕТРИЧЕСКИЕ ФИГУРЫ

треугольник

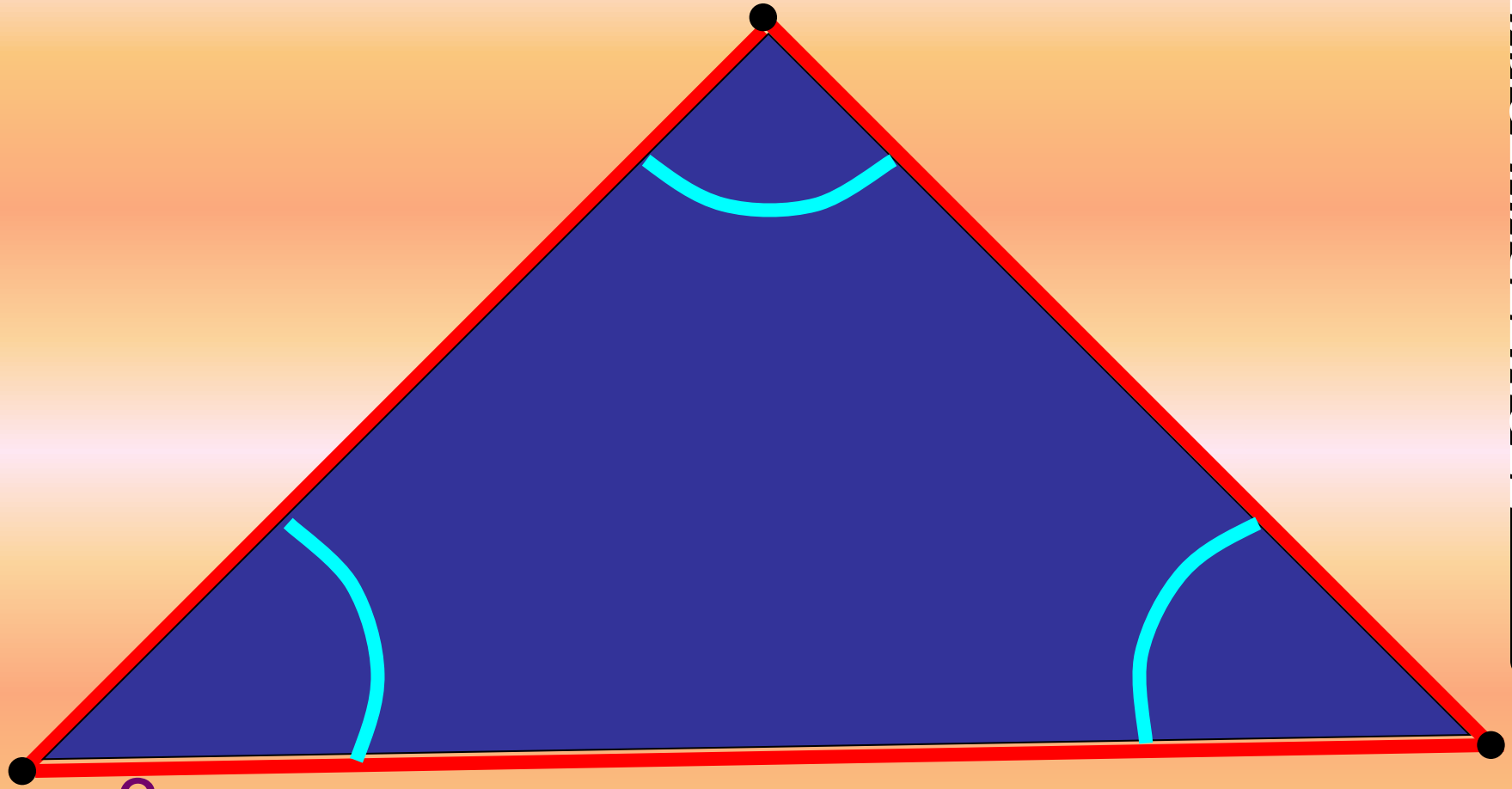

3 стороны

3 угла

3 вершины

ГЕОМЕТРИЧЕСКИЕ ФИГУРЫ

виды треугольников

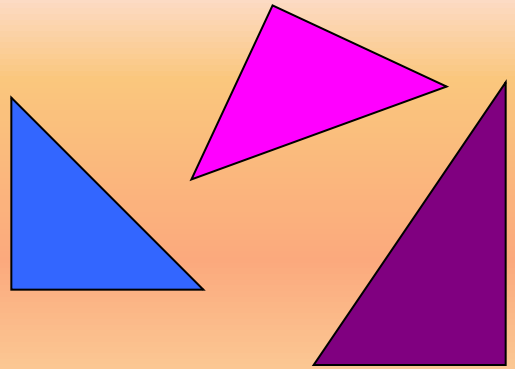

Если в треугольнике есть прямой угол,
то такой треугольник называется
Прямоугольный треугольник

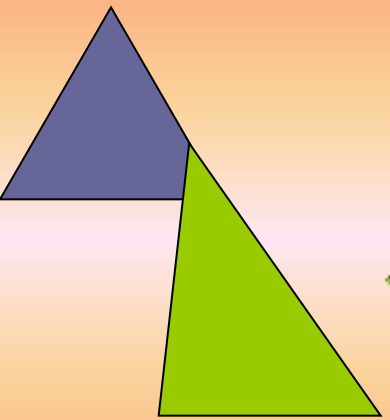

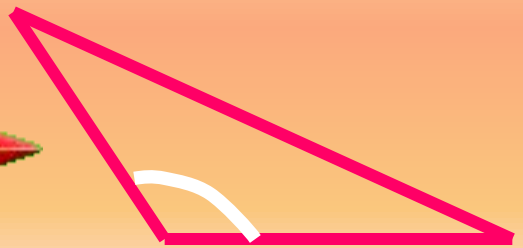

Если в треугольнике есть только острые углы,
то такой треугольник называется
Остроугольный треугольник

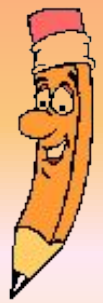

Если в треугольнике есть тупой,
то такой треугольник называется
Тупоугольный треугольник

ГЕОМЕТРИЧЕСКИЕ ФИГУРЫ

ЗАДАНИЯ

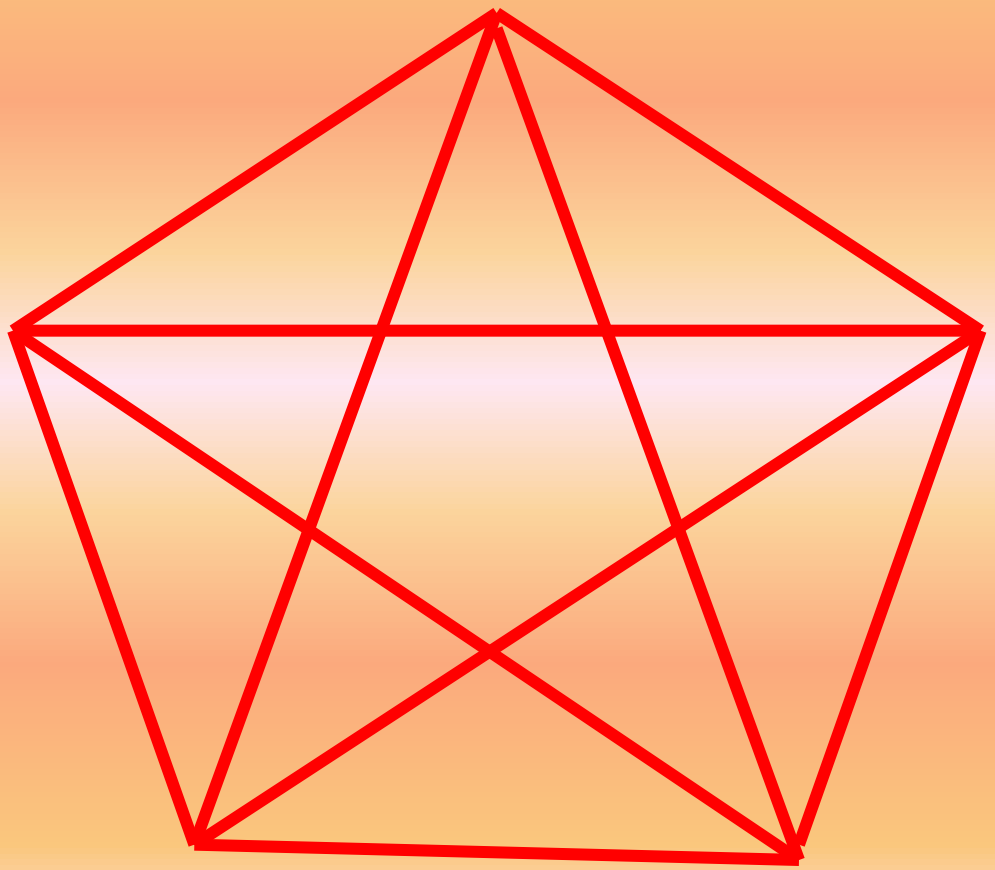

СОСЧИТАЙ ТРЕУГОЛЬНИКИ

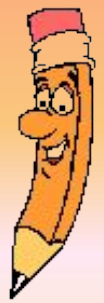

ЧАСТО ЗНАЕТ И ДОШКОЛЬНИК,
ЧТО ТАКОЕ ТРЕУГОЛЬНИК,
А УЖ ВАМ-ТО КАК НЕ ЗНАТЬ!

НО СОВСЕМ ДРУГОЕ ДЕЛО –
БЫСТРО, ТОЧНО И УМЕЛО
ТРЕУГОЛЬНИКИ СЧИТАТЬ.

НАПРИМЕР, В ФИГУРЕ ЭТОЙ
СКОЛЬКО РАЗНЫХ? ПОСМОТРИ!
ВСЁ ВНИМАТЕЛЬНО ИССЛЕДУЙ
И ПО КРАЮ И ВНУТРИ!

прямоугольник

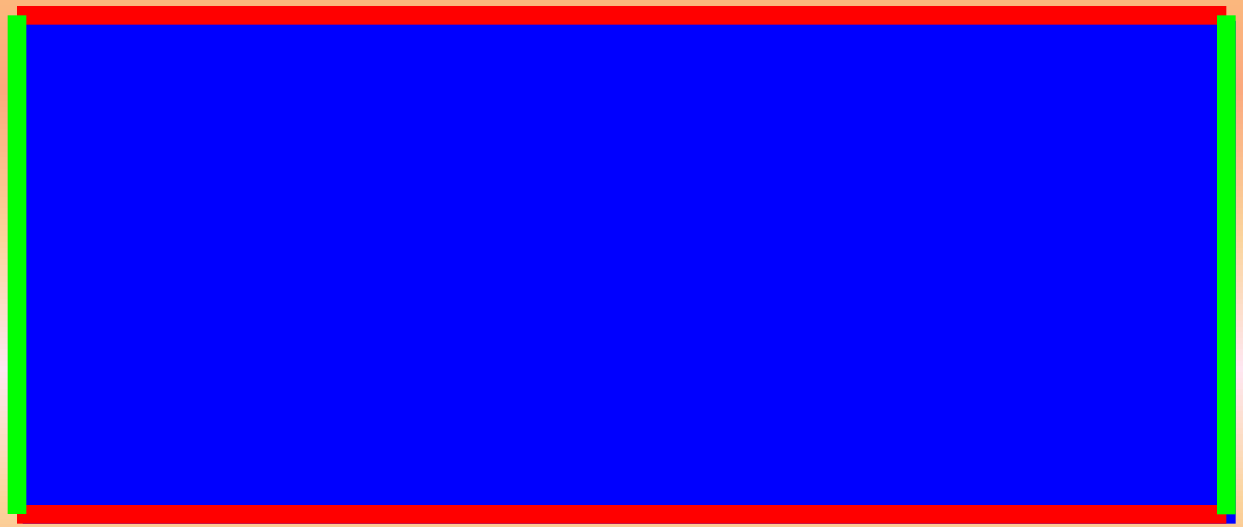

Геометрическая фигура, у которой противоположные стороны равны

ГЕОМЕТРИЧЕСКИЕ ФИГУРЫ

квадрат

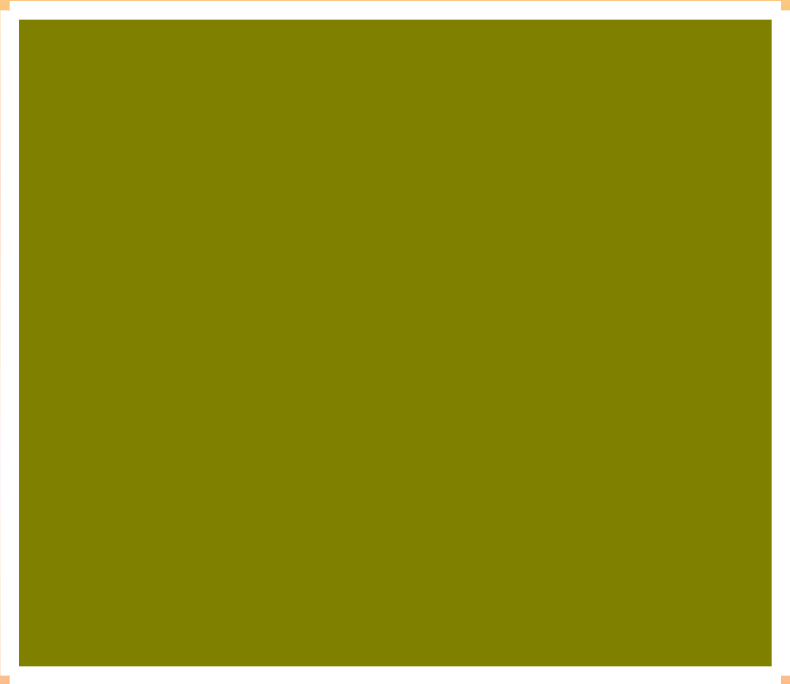

Геометрическая фигура, у которой все стороны равны

длина отрезков

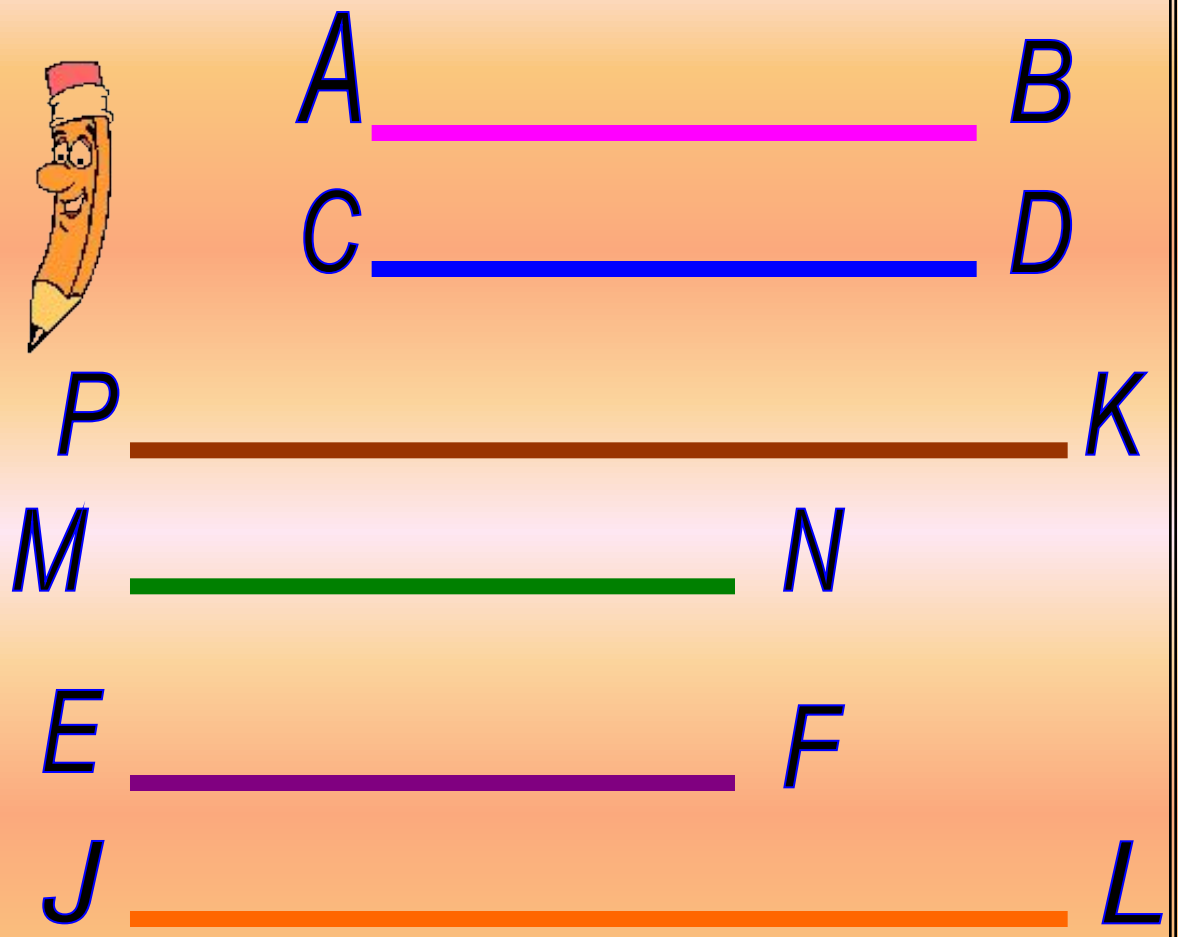

$AB = CD$

$PK > MN$

$EF < JL$

ГЕОМЕТРИЧЕСКИЕ ФИГУРЫ

длина ломаной

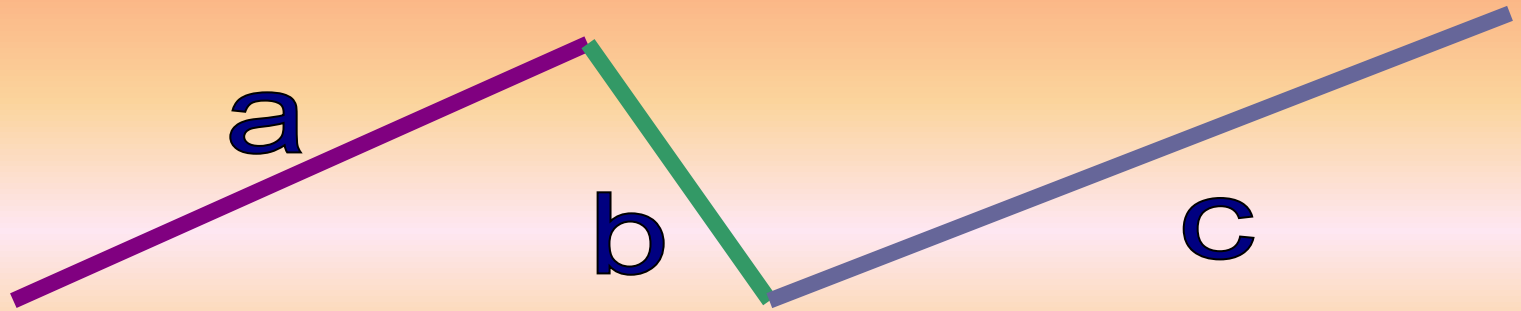

Ломаная линия состоит
из отрезков (звеньев).

Длина ломаной – это
сумма длин всех её звеньев.

$$a + b + c$$

сумма длин сторон многоугольника

периметр

P

ПЕРИМЕТР

сумма длин сторон треугольника

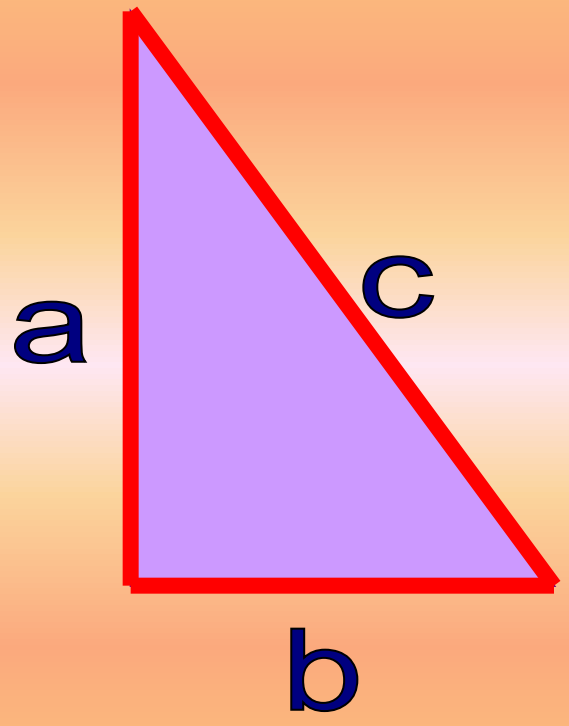

$$P = a + b + c$$

формула нахождения периметра треугольника

ПЕРИМЕТР

сумма длин сторон прямоугольника

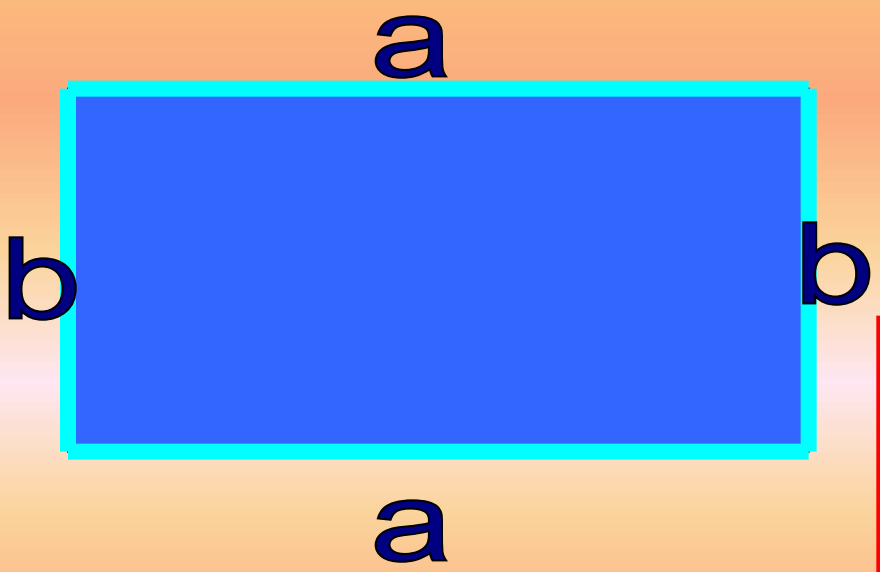

$$P = (a + b) + (a + b)$$

$$P = (a + b) \cdot 2$$

формула нахождения периметра прямоугольника

ПЕРИМЕТР

сумма длин сторон квадрата

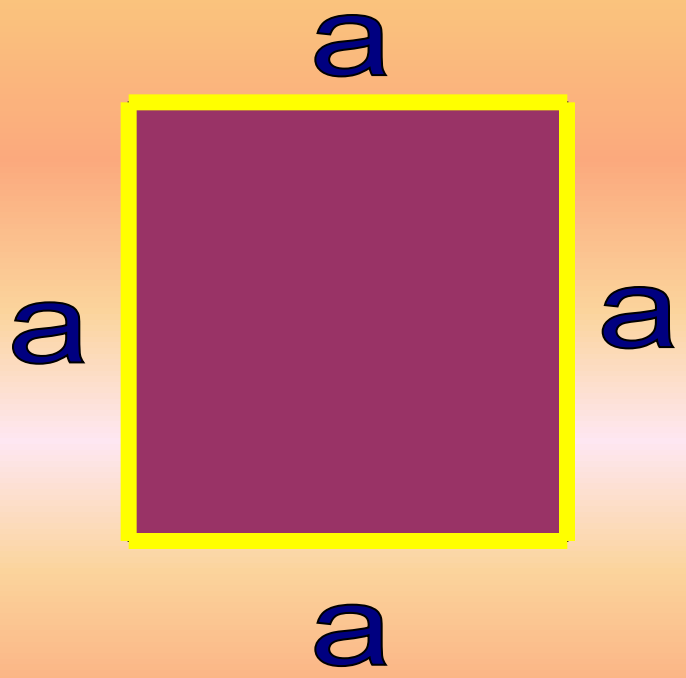

$$P = a + a + a + a$$

$$P = a \cdot 4$$

формула нахождения периметра квадрата

ПЕРИМЕТР

площадь

S

ПЛОЩАДЬ

площадь геометрической фигуры

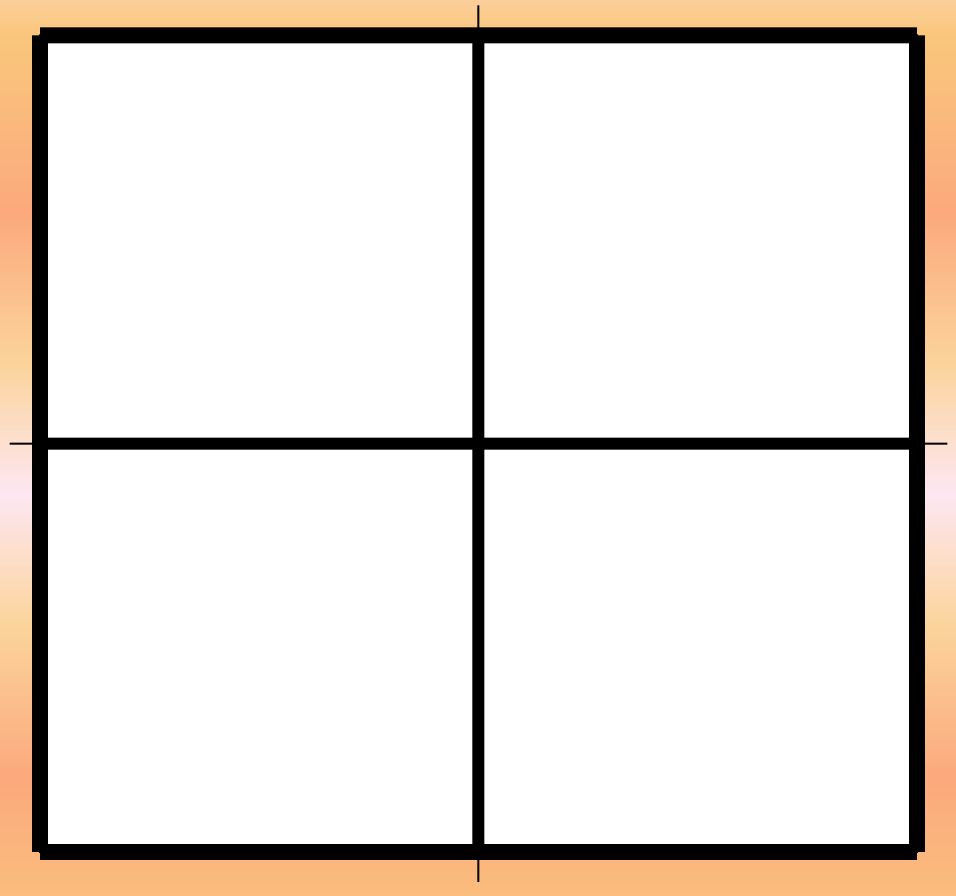

Площадь – это размер плоскости, которую занимает геометрическая фигура.

Площадь – измеряется квадратными величинами.

1 – разделим каждую сторону на 2 равные части

2 – соединим метки и увидим:

площадь данного квадрата равна 4 одинаковым квадратикам

ПЛОЩАДЬ

КВАДРАТНЫЕ ВЕЛИЧИНЫ

Квадратный миллиметр – $мм^2$

Квадратный сантиметр – $см^2$

Квадратный дециметр – $дм^2$

Квадратный метр – $м^2$

Квадратный километр – $км^2$

100 квадратных метров - а (ар)

Квадрат со стороной 100 метров – га (гектар)

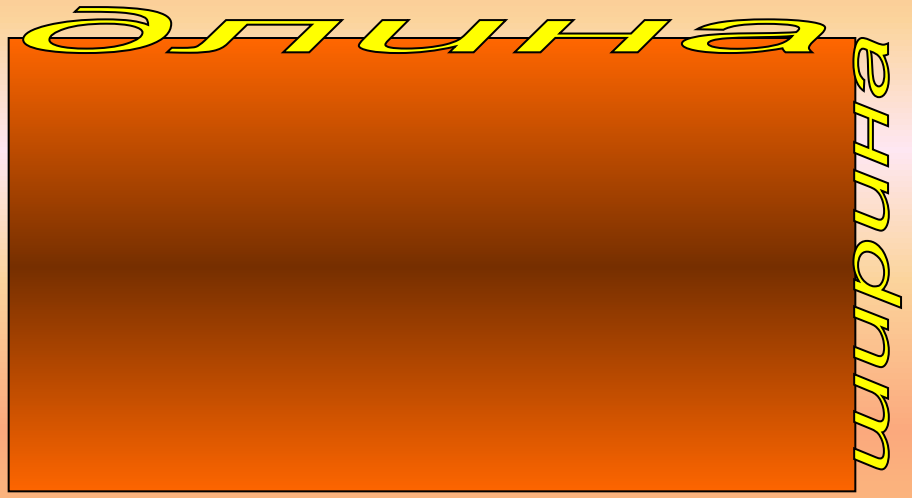

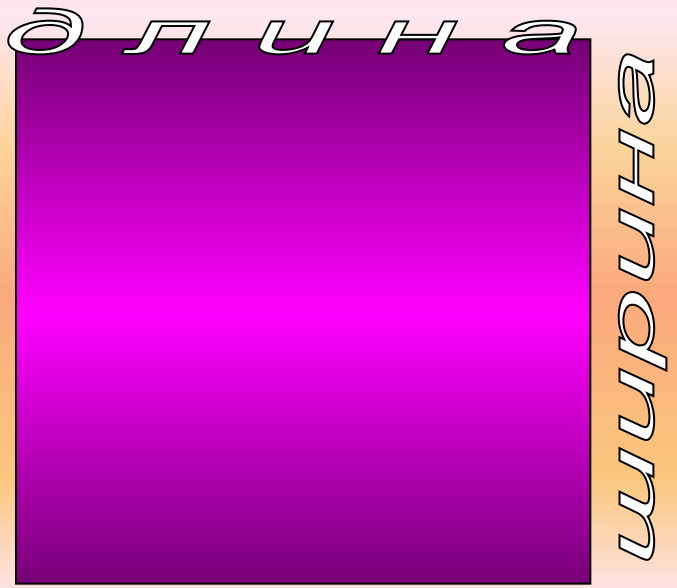

площадь любого прямоугольника можно найти, если длину умножить на его ширину

ПЛОЩАДЬ

площадь прямоугольника

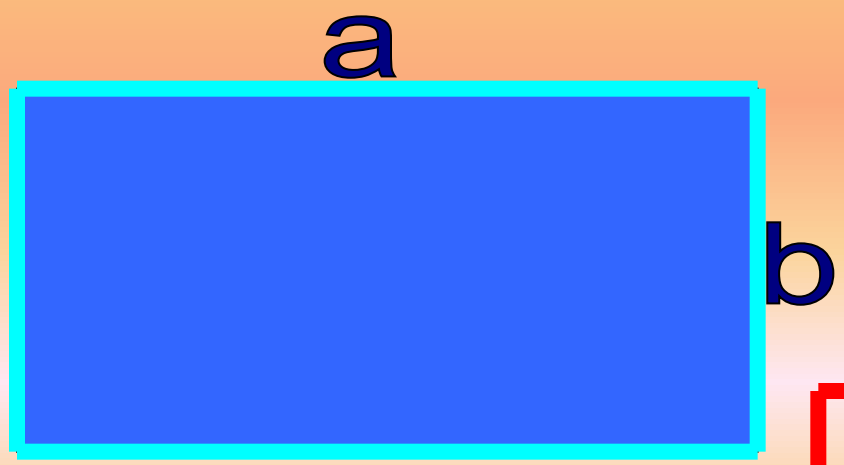

$$S = a \cdot b$$

формула нахождения площади прямоугольника

ПЛОЩАДЬ

площадь квадрата

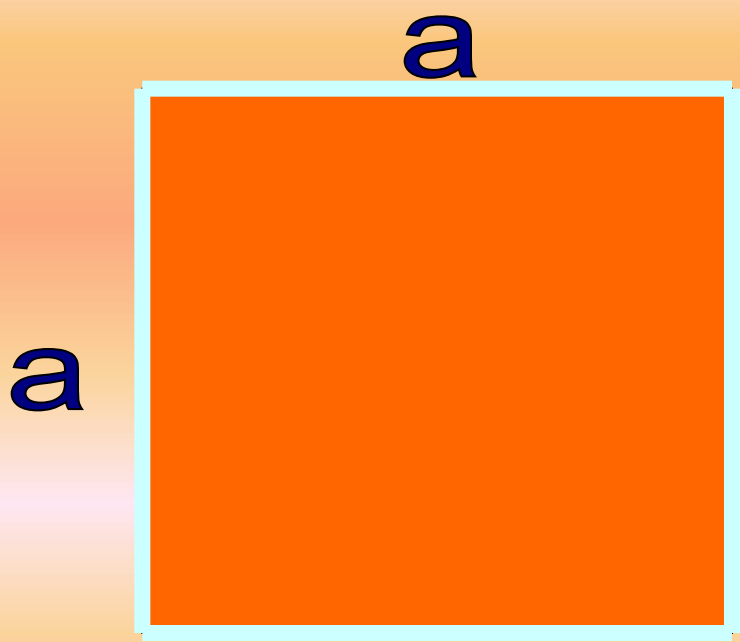

$$S = a \cdot a$$

формула нахождения площади квадрата

ПЛОЩАДЬ