КВН

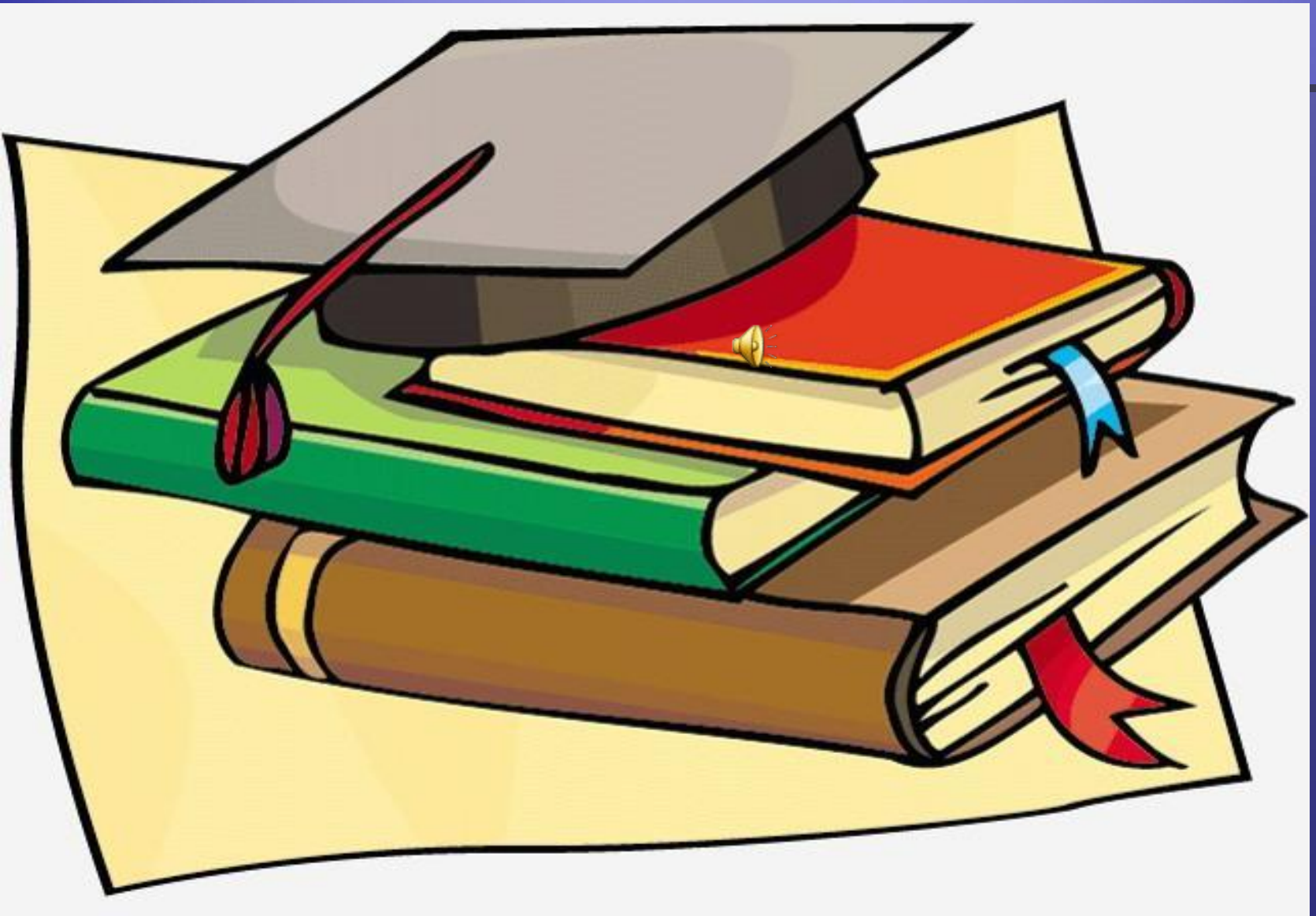

РАЗМИНКА

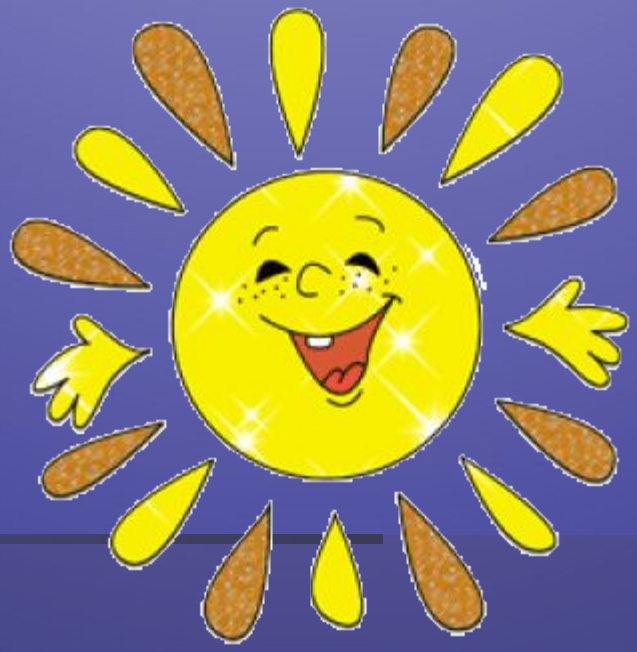

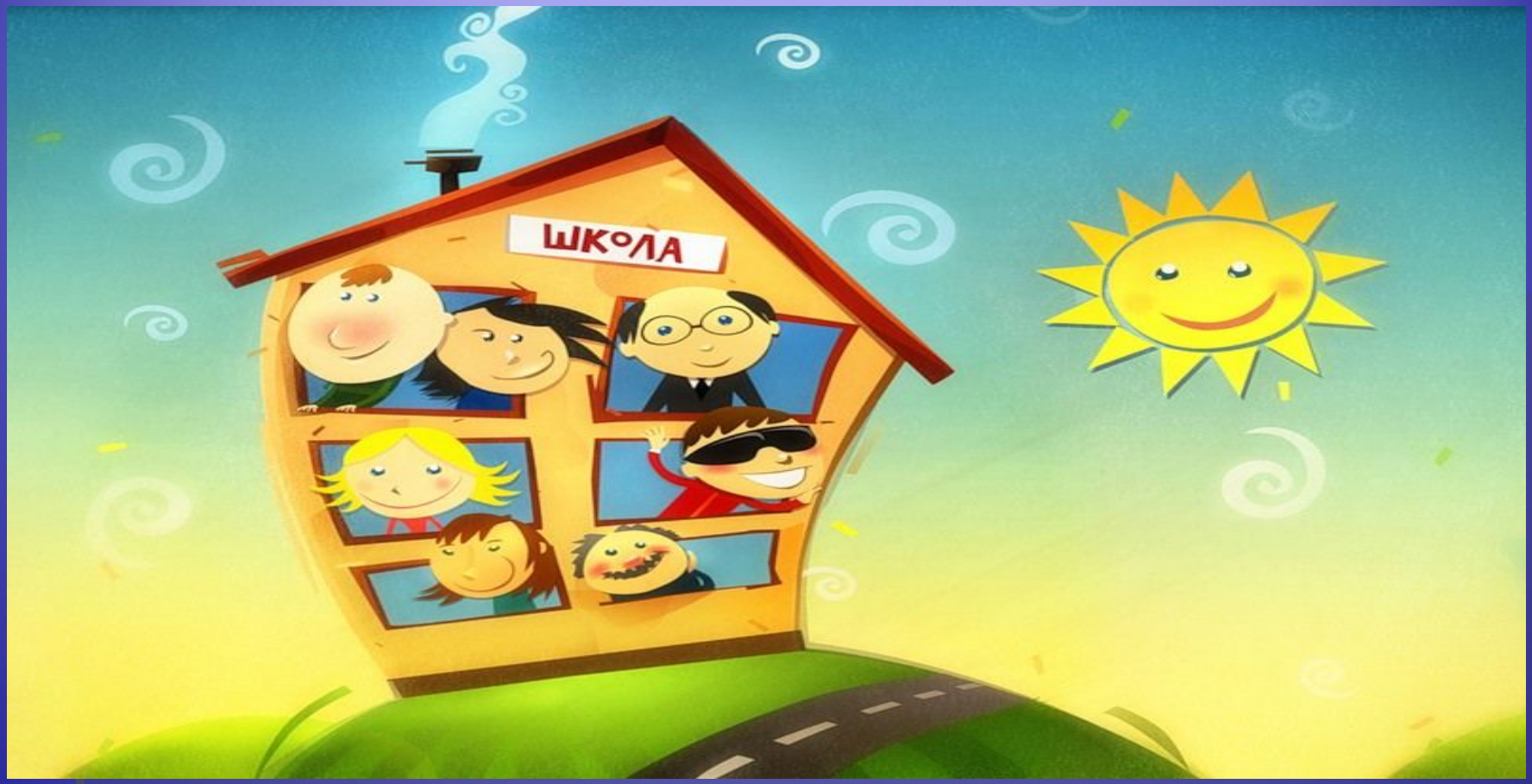

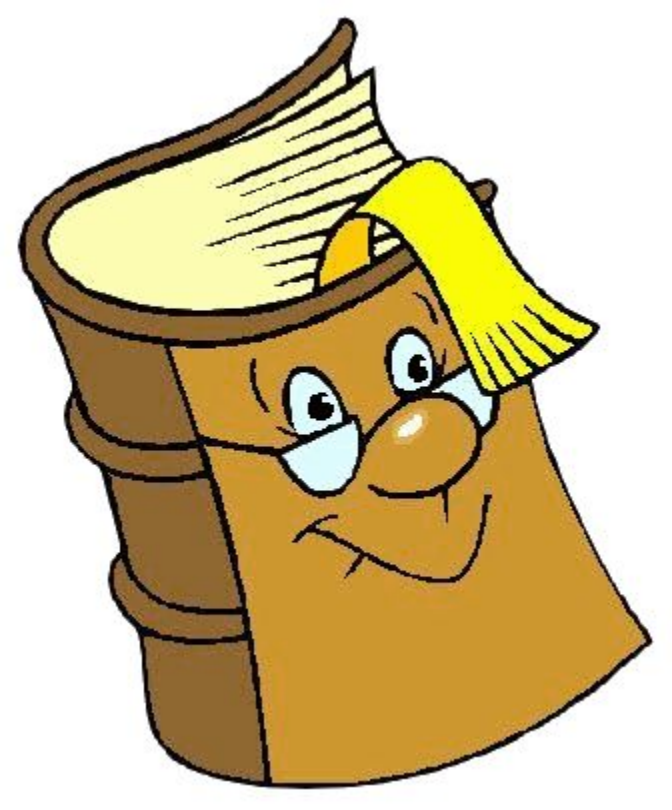

- Ваня живёт в 12- этажном доме на 9 этаже, если считать сверху. На каком этаже снизу живет Ваня?

На двух полках стояло **19**
книг. На каждую поставил
ещё столько книг, сколько
было на ней. Сколько книг
стало на полках?

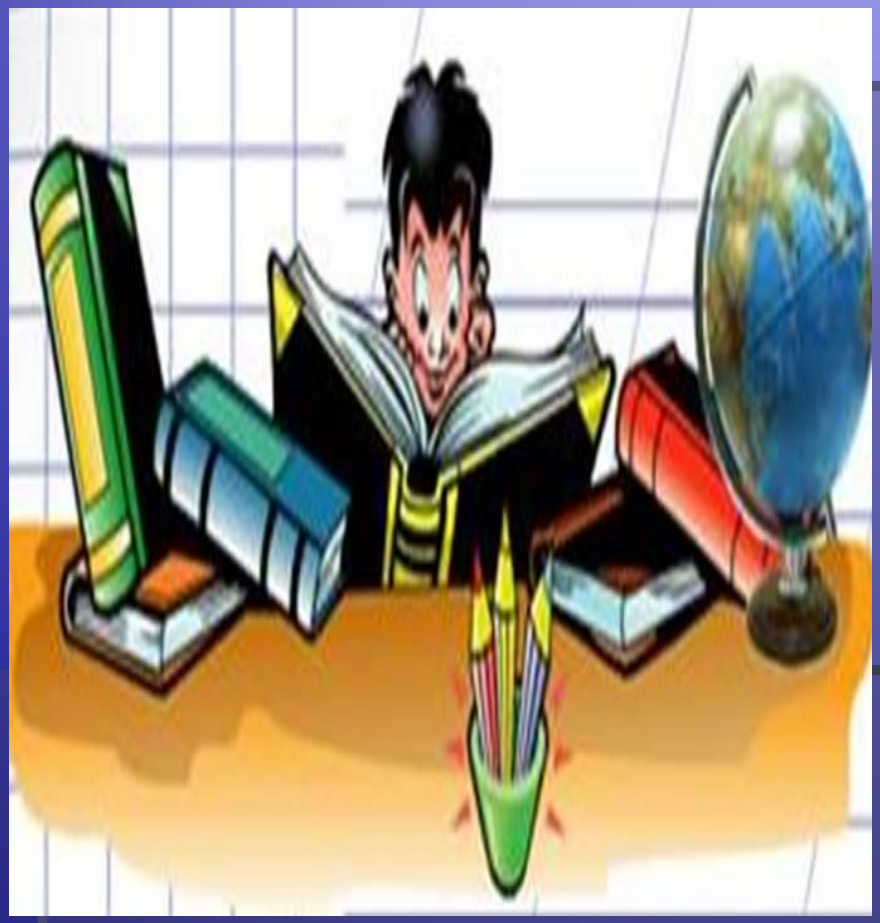

Отцу и сыну вместе 40 лет. Сколько будет им вместе через 3 года?

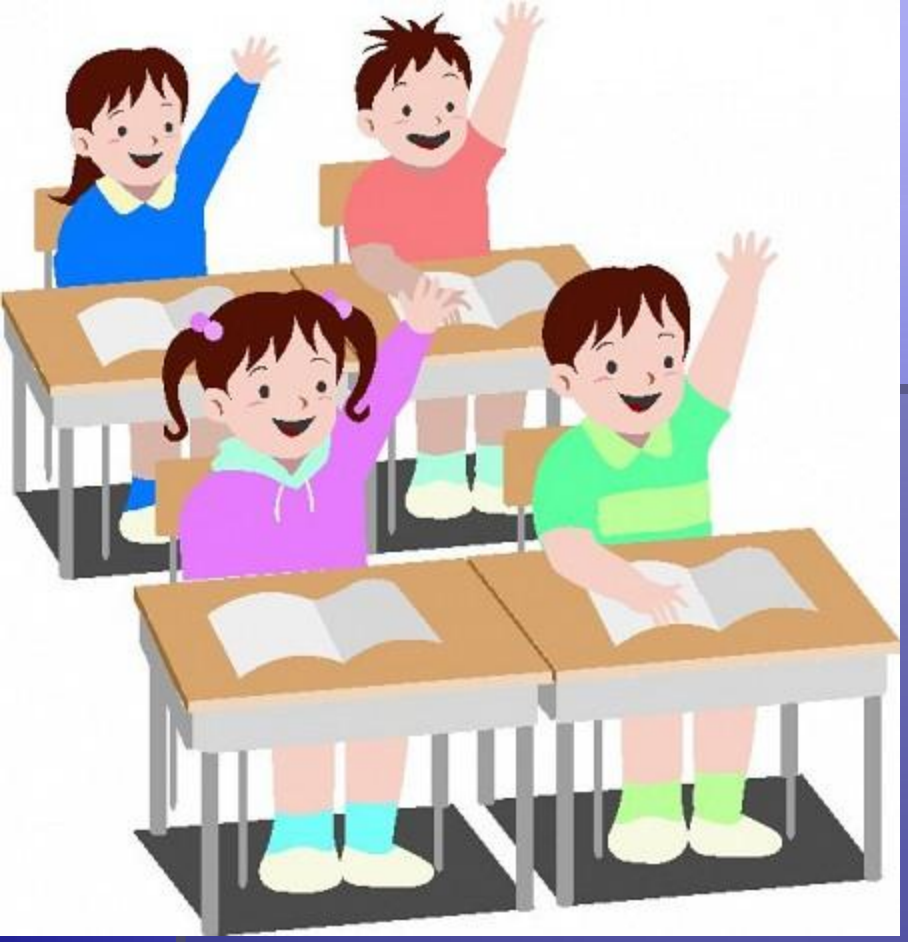

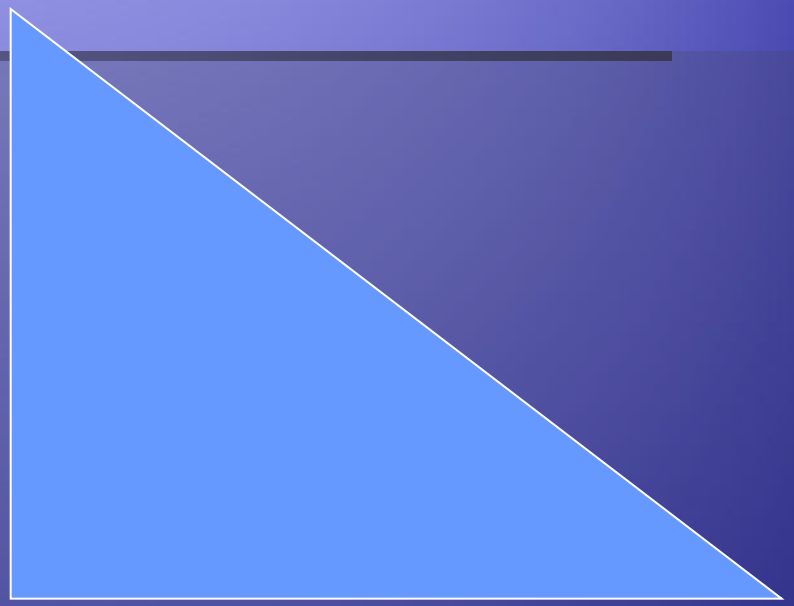

Проведи 2 отрезка,так чтобы делился на

1) 4 треугольника
2) 2 треугольника и 1 четырёхугольник
3)7 треугольников и 1 четырёхугольник

САМЫЙ СМЕЛЫЙ

Запиши число 1

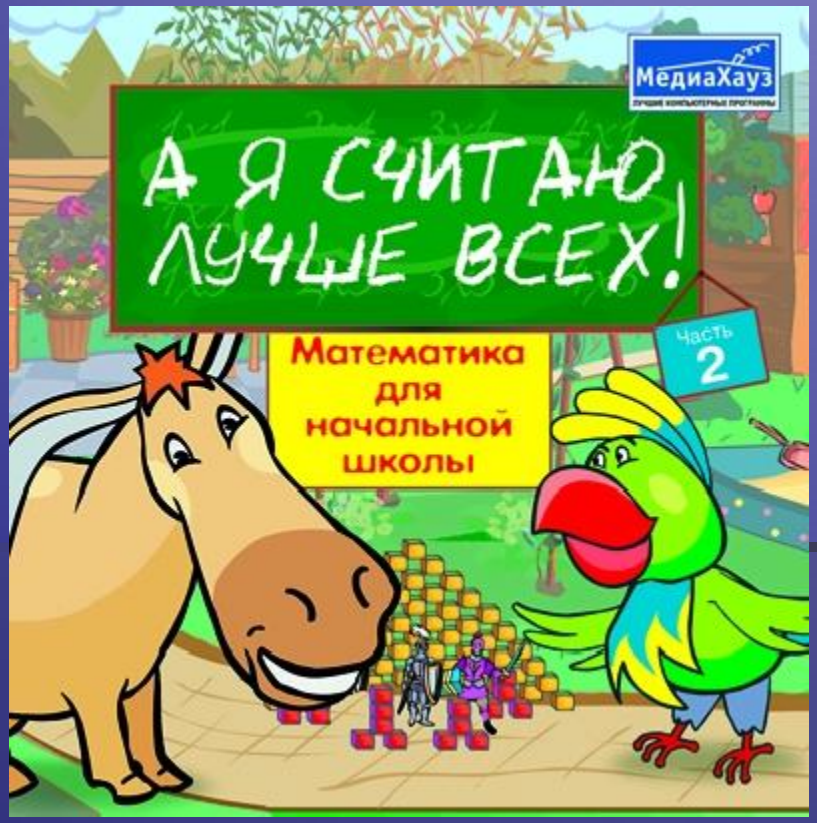

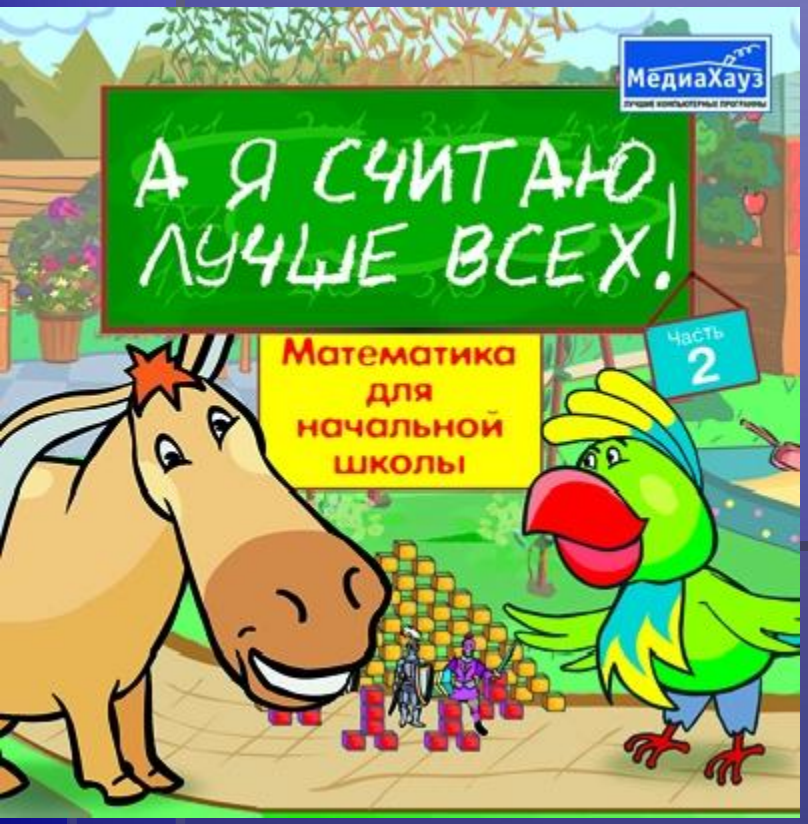

- Используя знаки действий и скобки, запиши число 1 четырьмя цифрами

4 4 4 4=1

44:44=1

(4:4).(4:4)=1

4:4+(4-4)=1

(4.4):(4.4)=1

(4+4):(4+4)=1

(4:4):(4:4)=1

4-4+4:4=1

2 3 4 5 6 8 =120

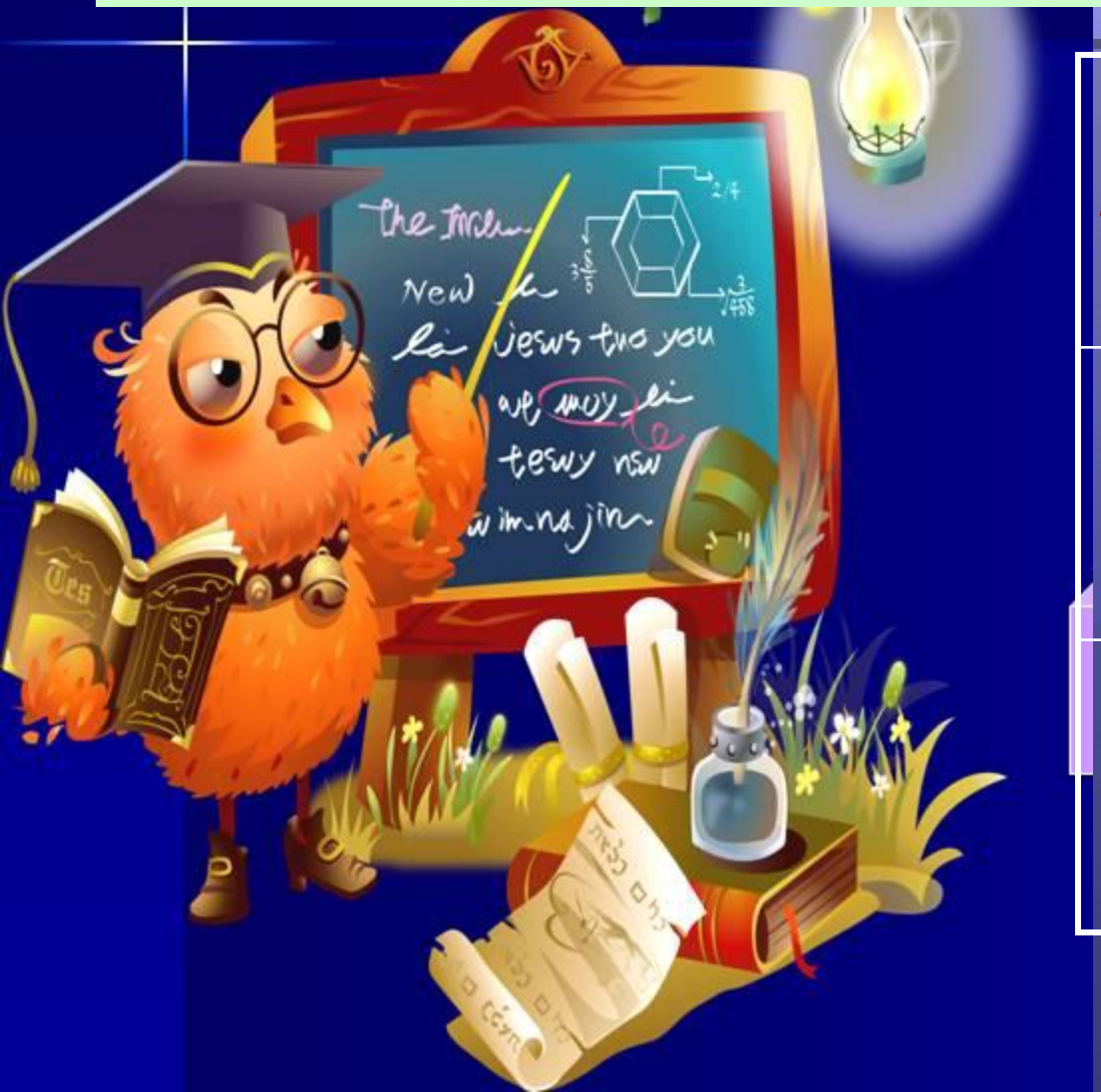

20		1
		15

2 3 4 5 6 8 =120

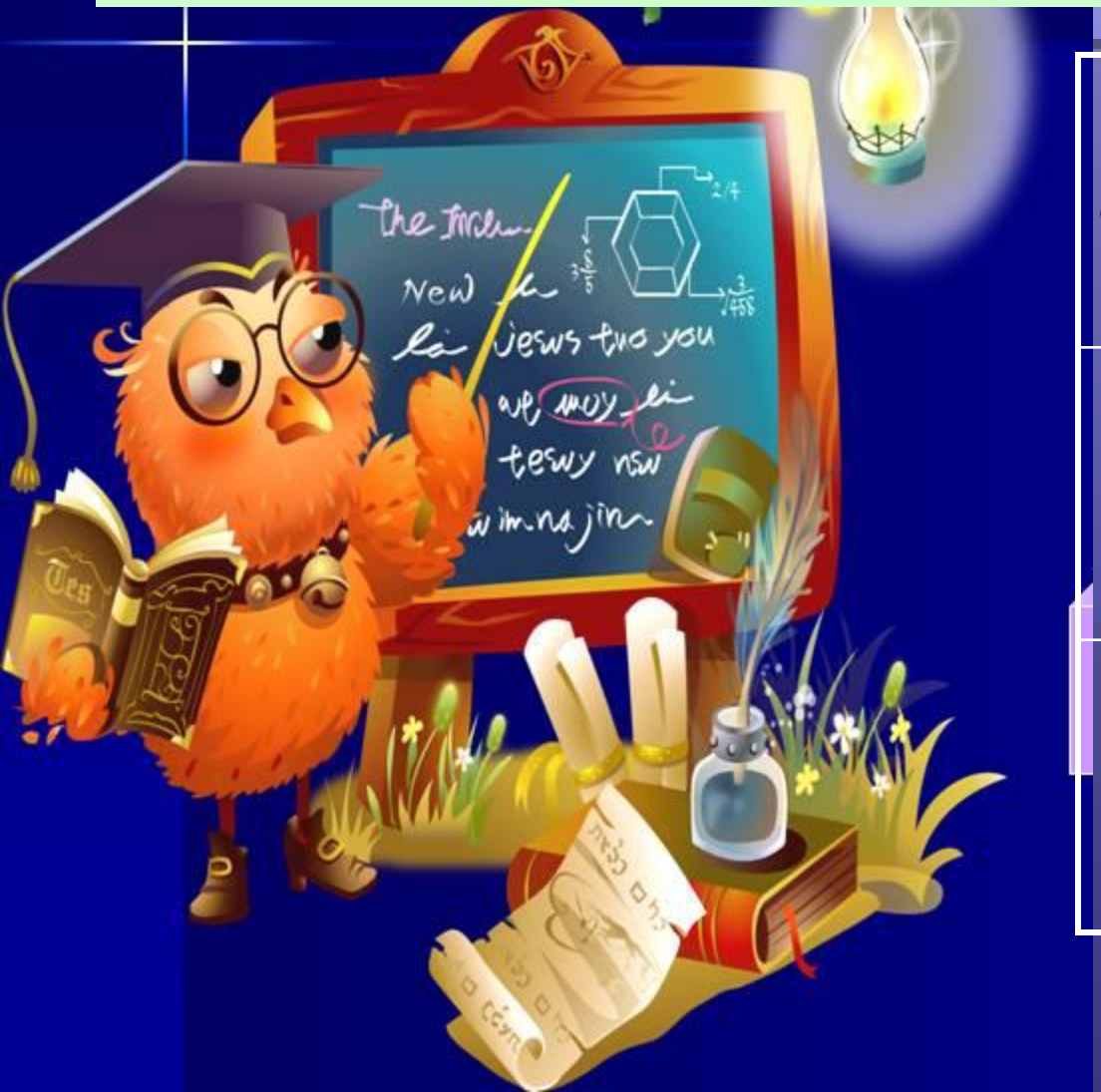

20	6	1
3	5	8
2	4	15

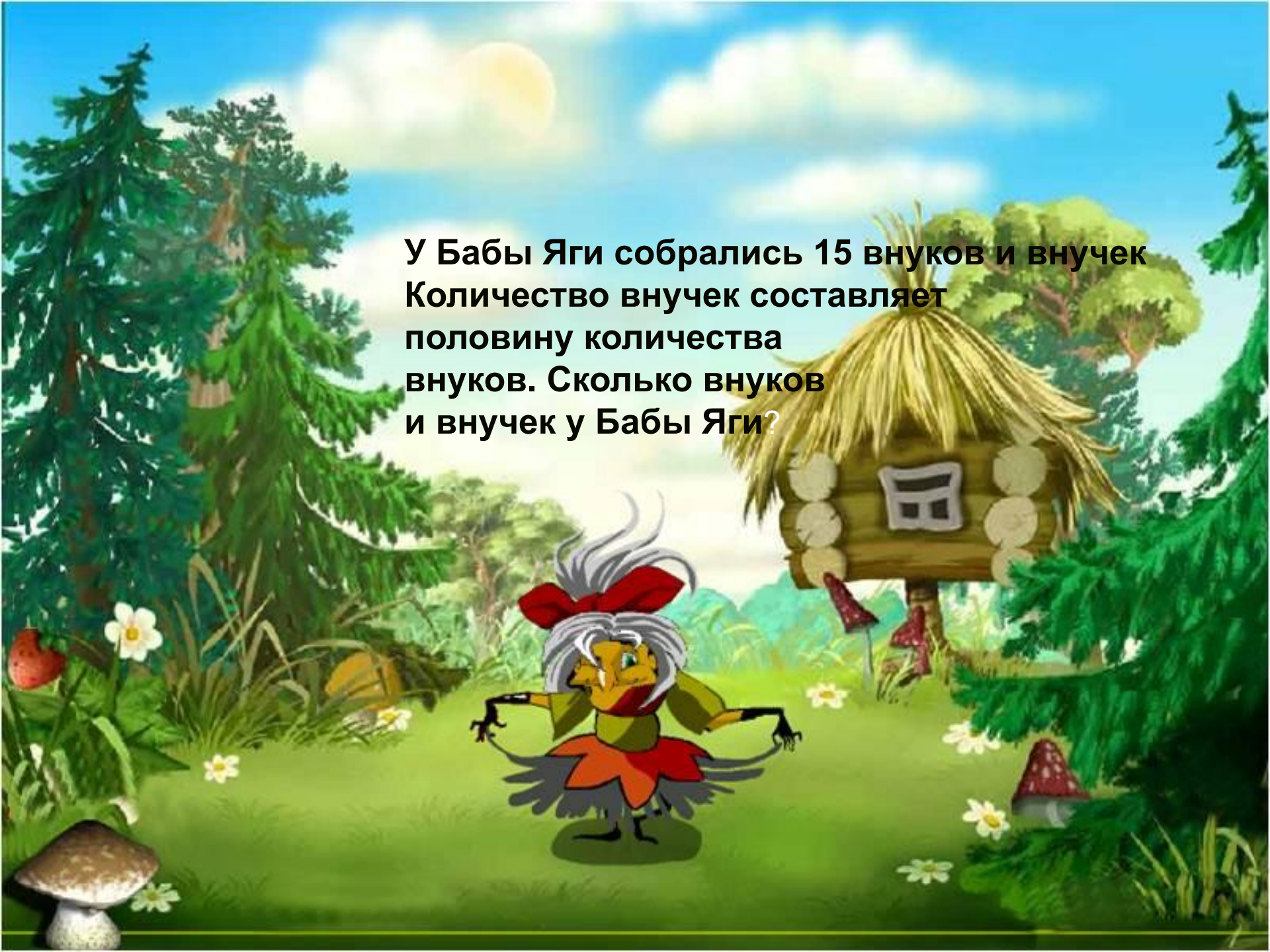

У Бабы Яги собрались 15 внуков и внучек Количество внучек составляет половину количества внуков. Сколько внуков и внучек у Бабы Яги?

Расставь цифры 1 2 3 4 так, чтобы в каждом столбце, в каждой строке и по диагонали цифрыы не повторялись

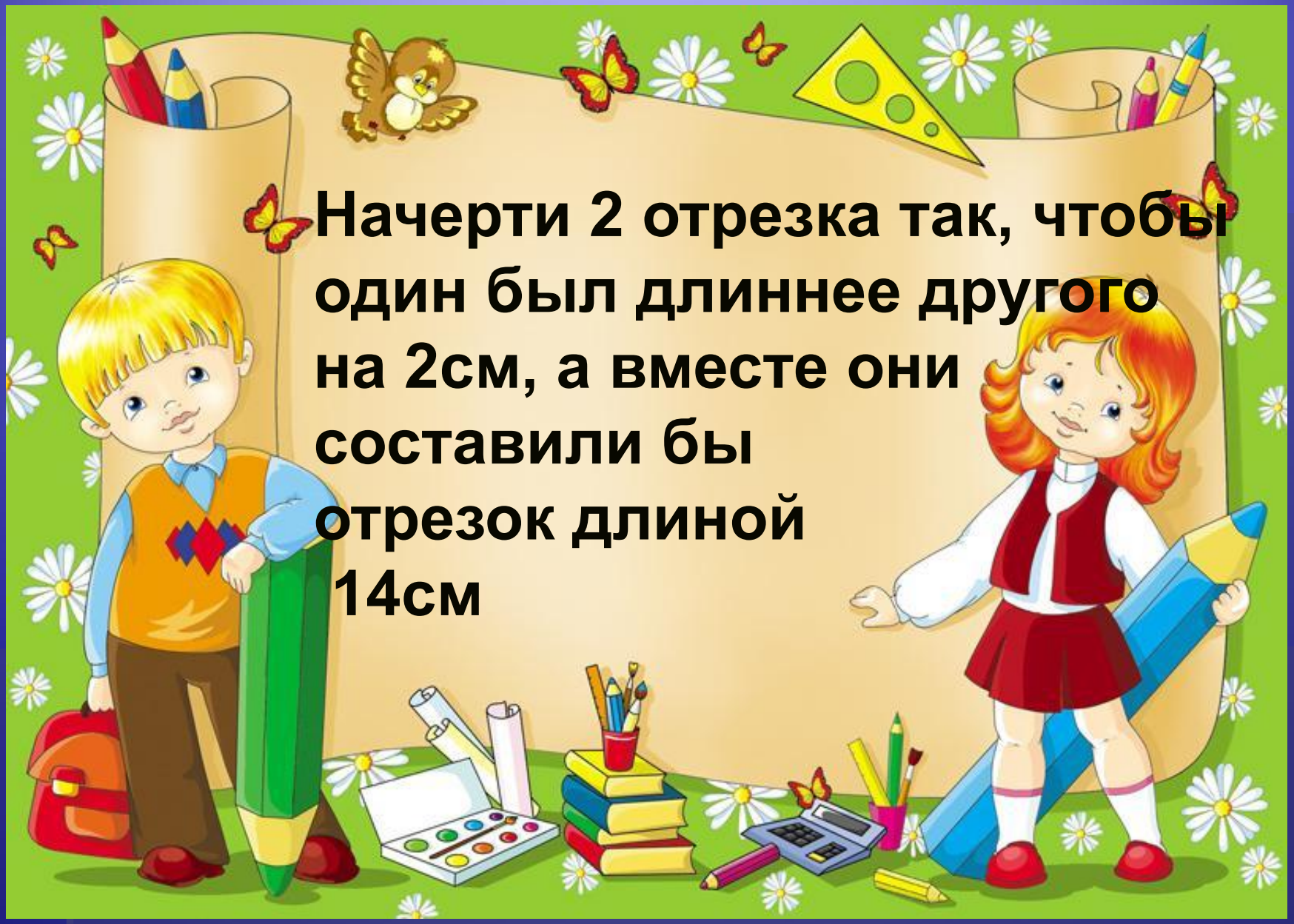

Расставь цифры 1 2 3 4 так, чтобы в каждом столбце, в каждой строке и по диагонали цифрыы не повторялись

1	2	3	4
3	4	1	2
4	3	2	1
2	1	4	3

Начерти 2 отрезка так, чтобы один был длиннее другого на 2см, а вместе они составили бы отрезок длиной 14см

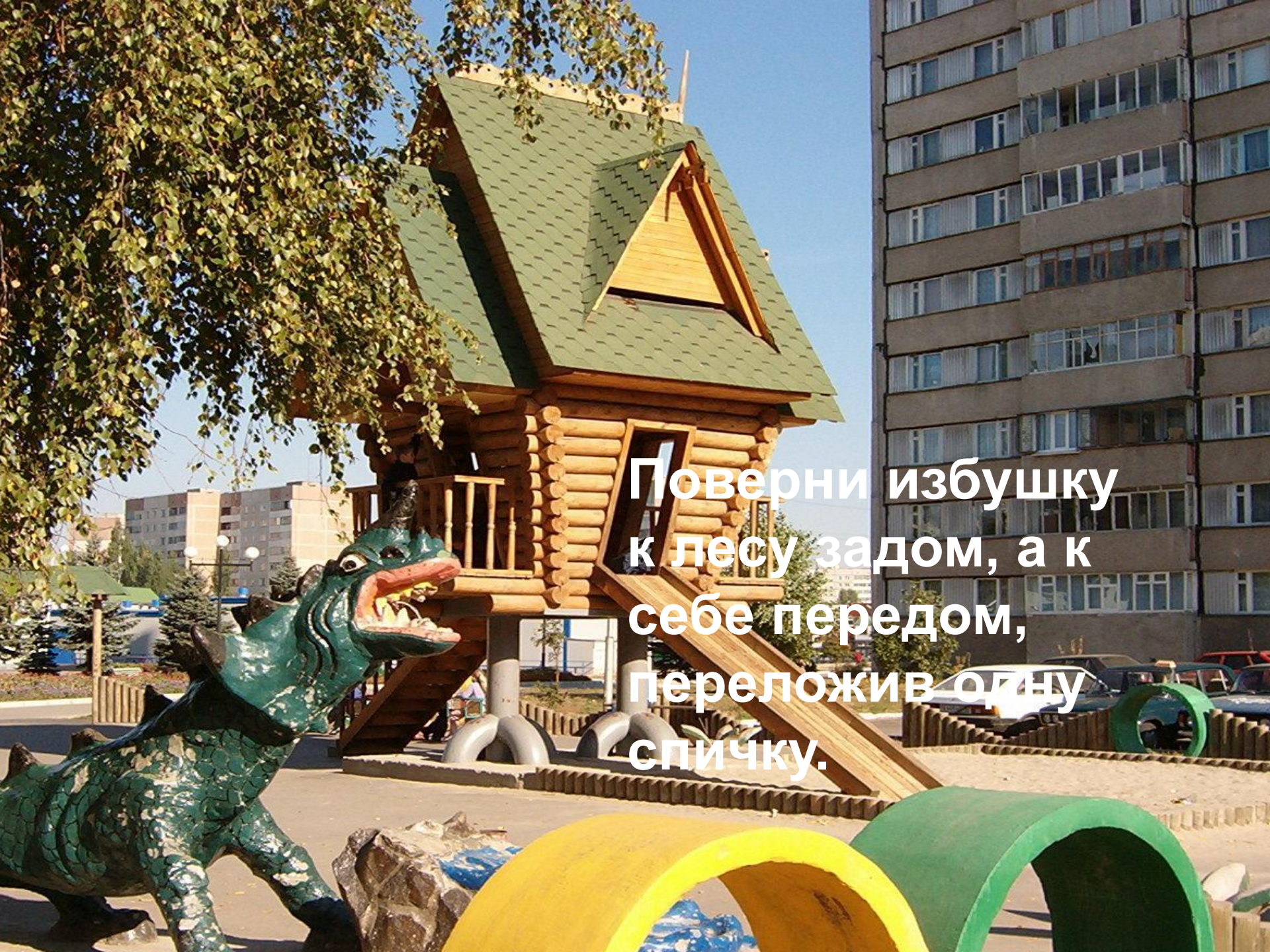

Поверни избушку к лесу задом, а к себе передом, переложив одну спичку.

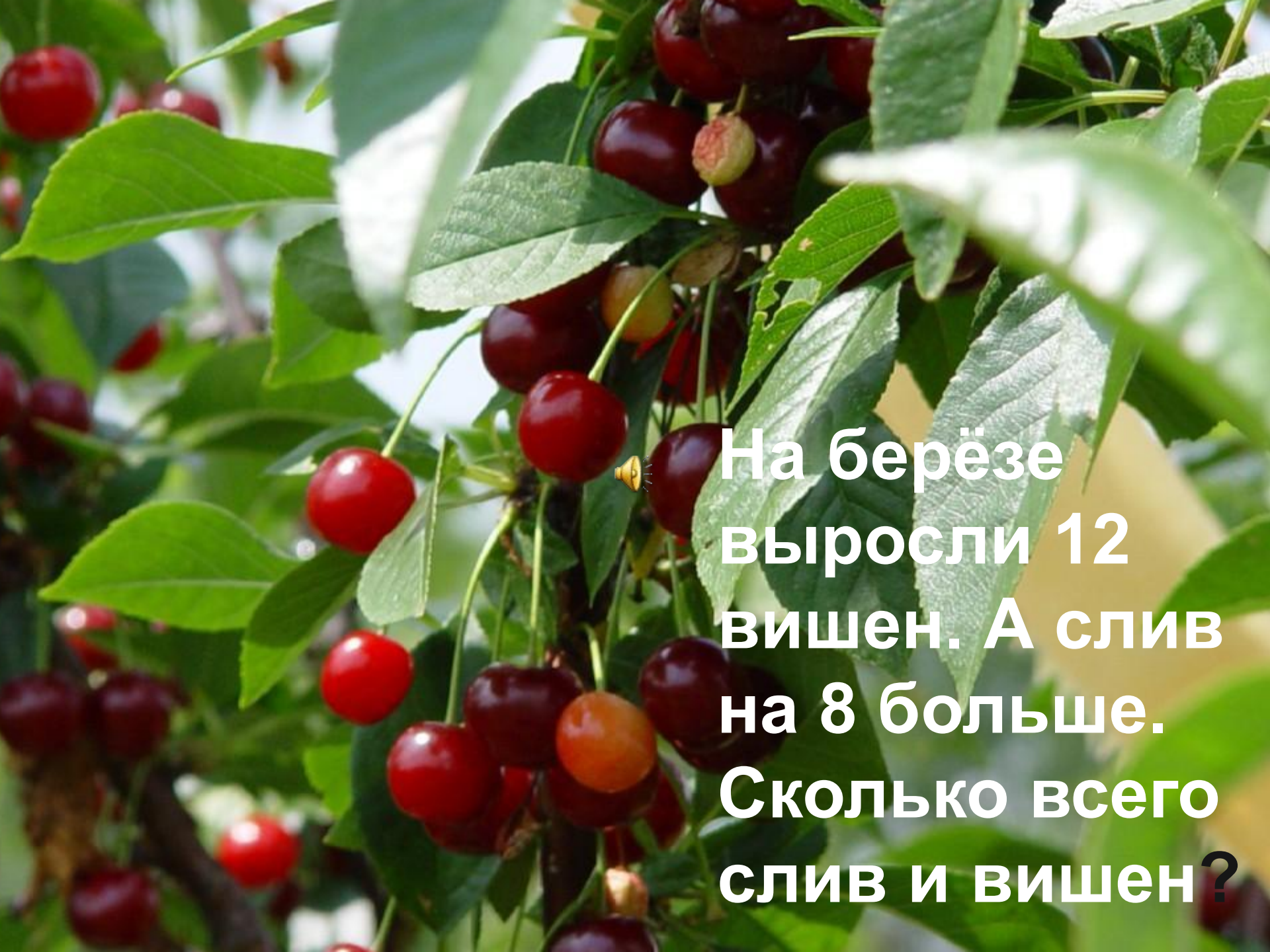

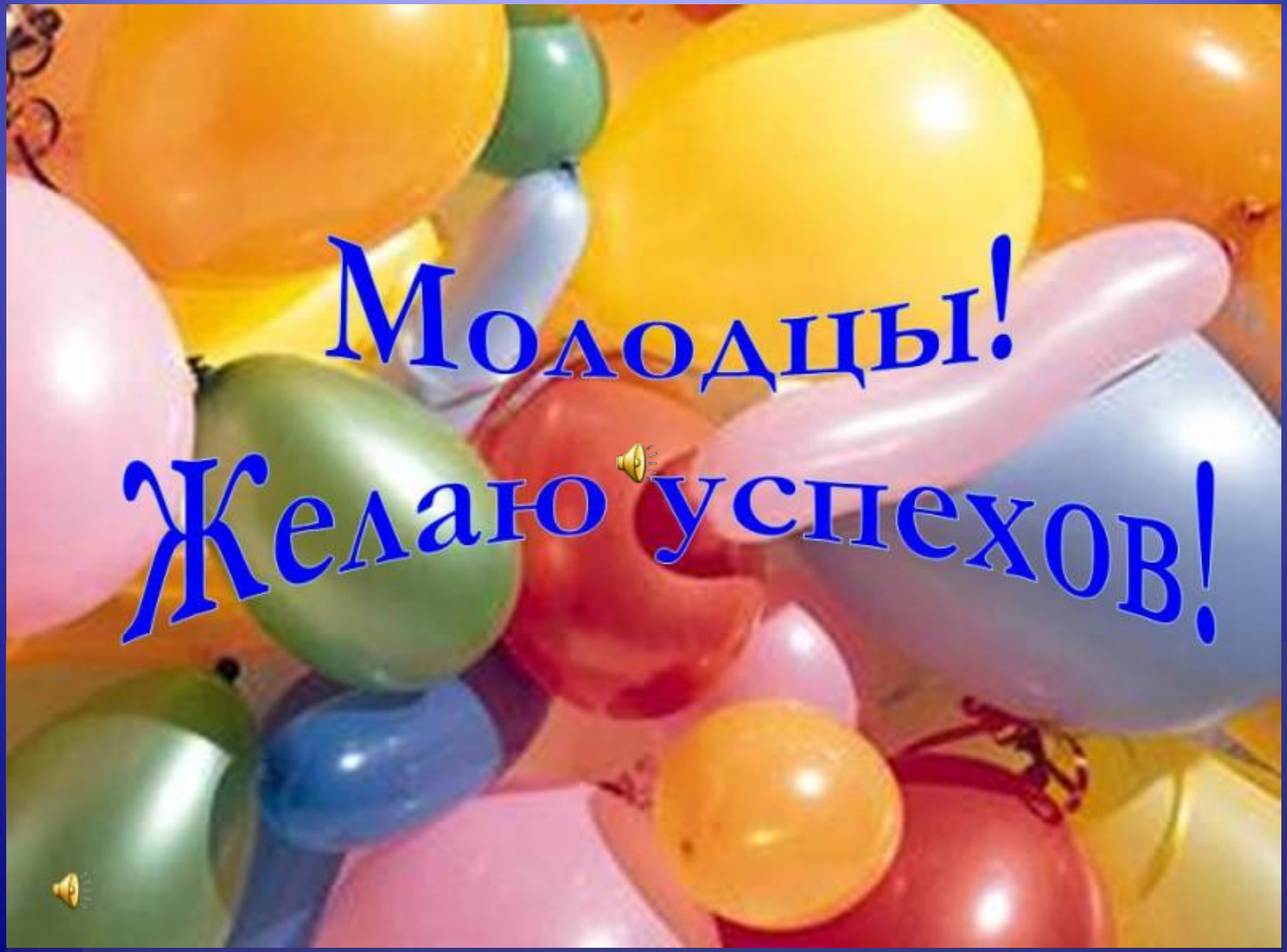

На берёзе выросли 12 вишен. А слив на 8 больше. Сколько всего слив и вишен?

Молодцы!
Желаю успехов!