96, 78, 64, 52, 20, 1

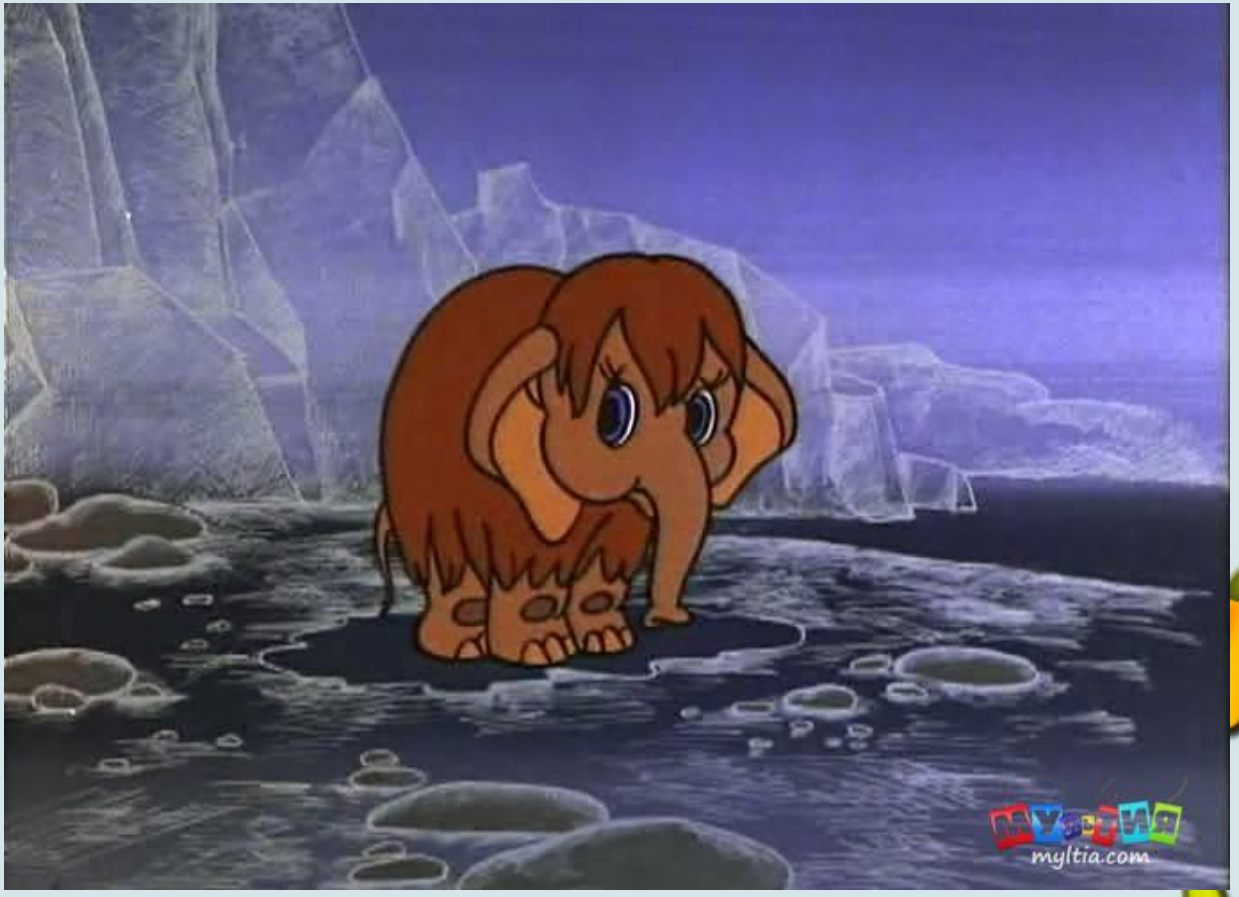
myltia.com

Найдите «лишнее» слово:

а) площадь, объём, цвет, масса;

б) метр, дециметр, длина, сантиметр;

в) метр, литр, дециметр, сантиметр.

Расположите единицы измерения длины в порядке возрастания:

метр

дециметр

километр

миллиметр

сантиметр

км

м

дм

см

мм

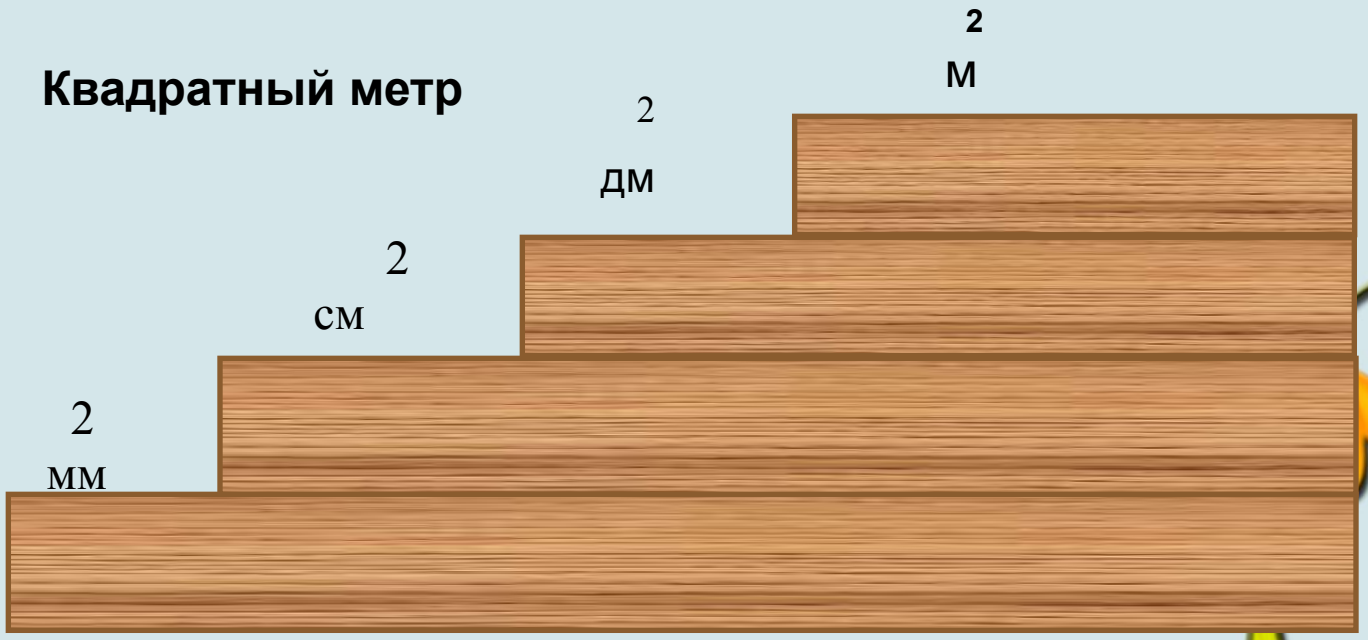

- **Расположите единицы измерения площади в порядке убывания:**

Квадратный сантиметр

Квадратный миллиметр

Квадратный дециметр

Квадратный метр

Тема урока

Единицы измерения времени. Час.

Проблема урока

- Можно ли назвать время величиной?

Солнечные часы

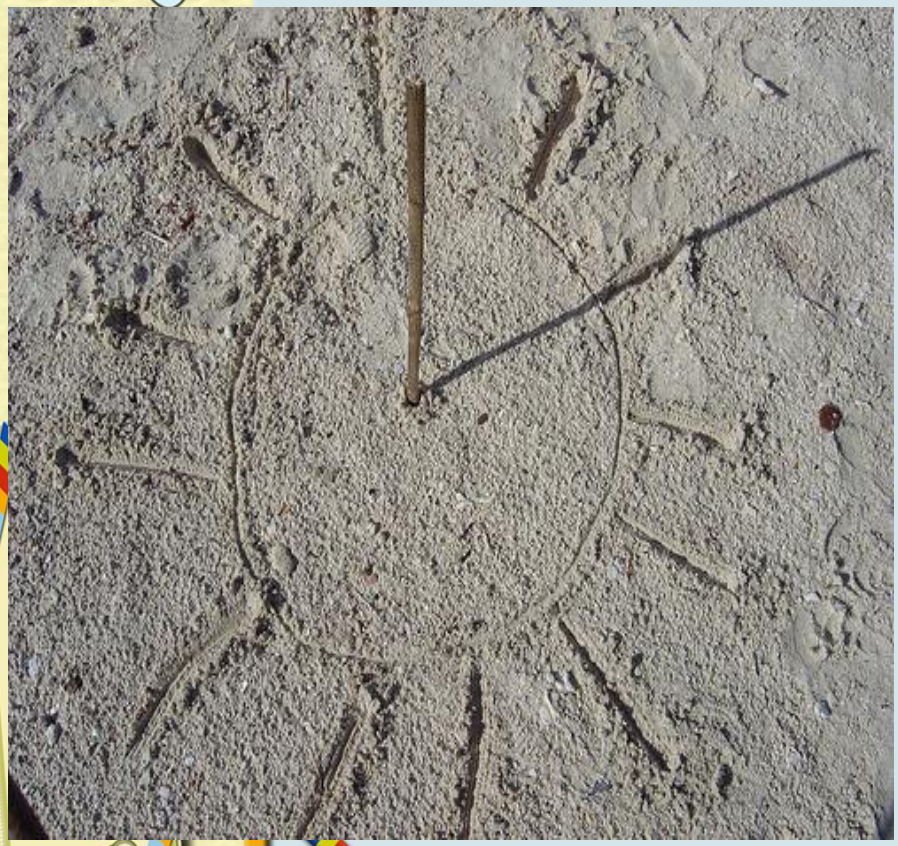

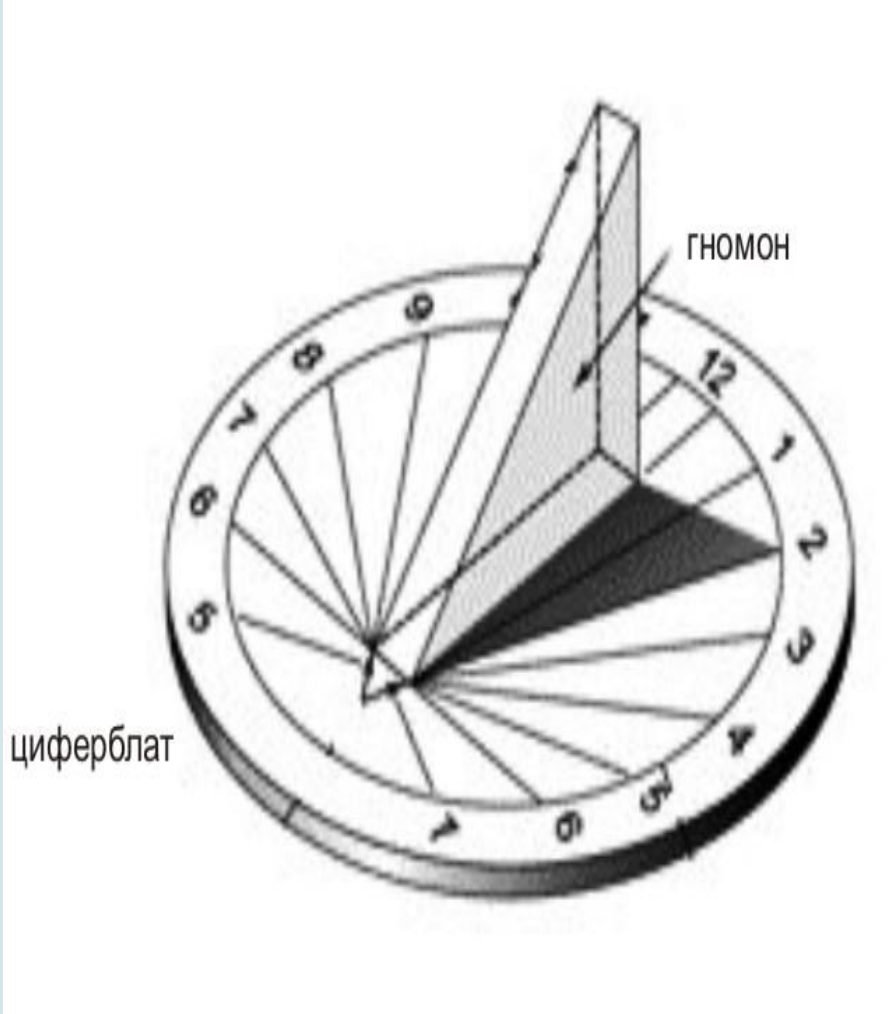

водяные часы

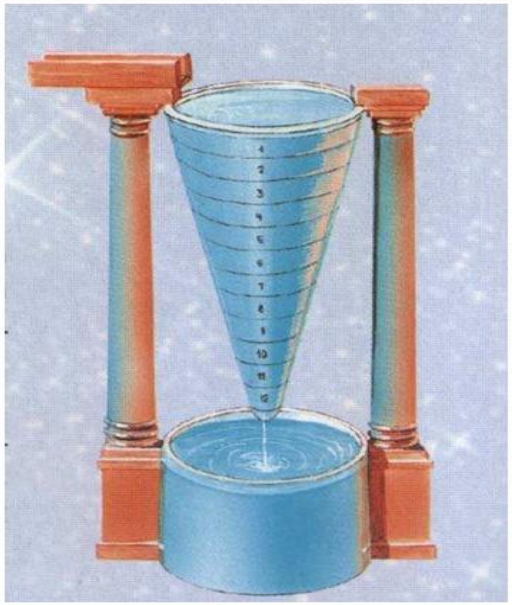

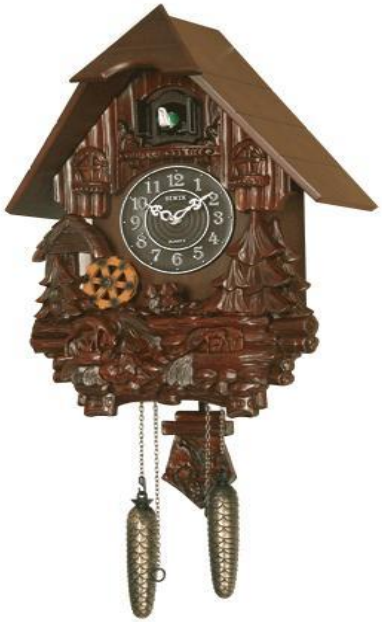

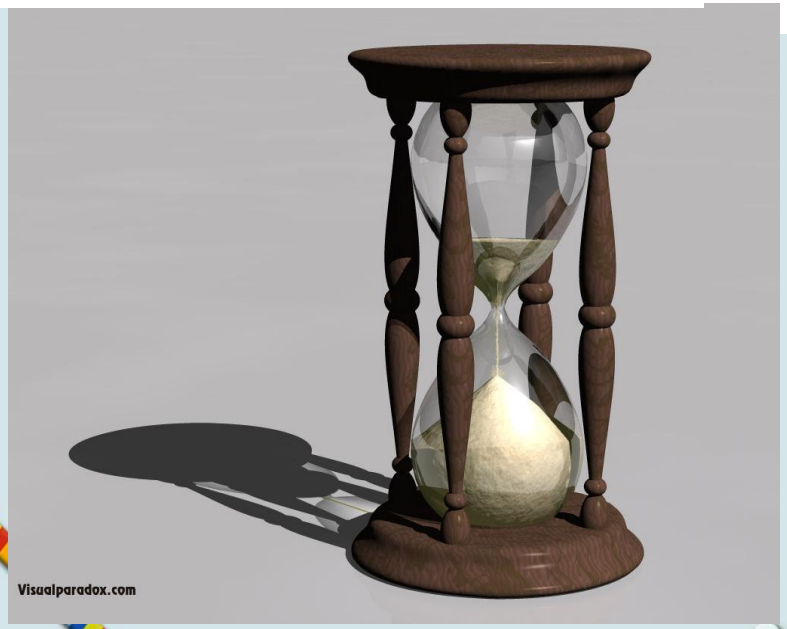

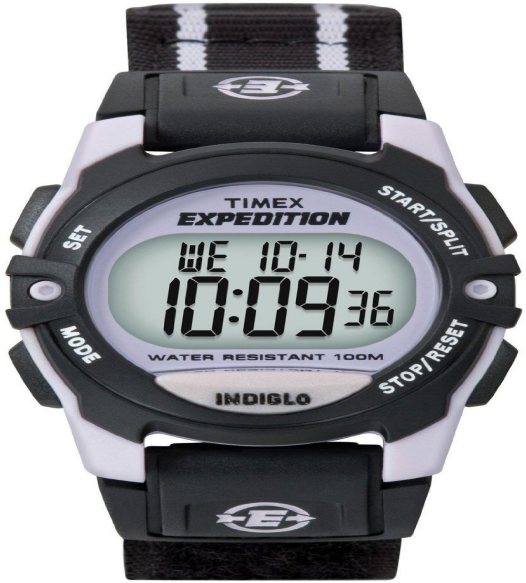

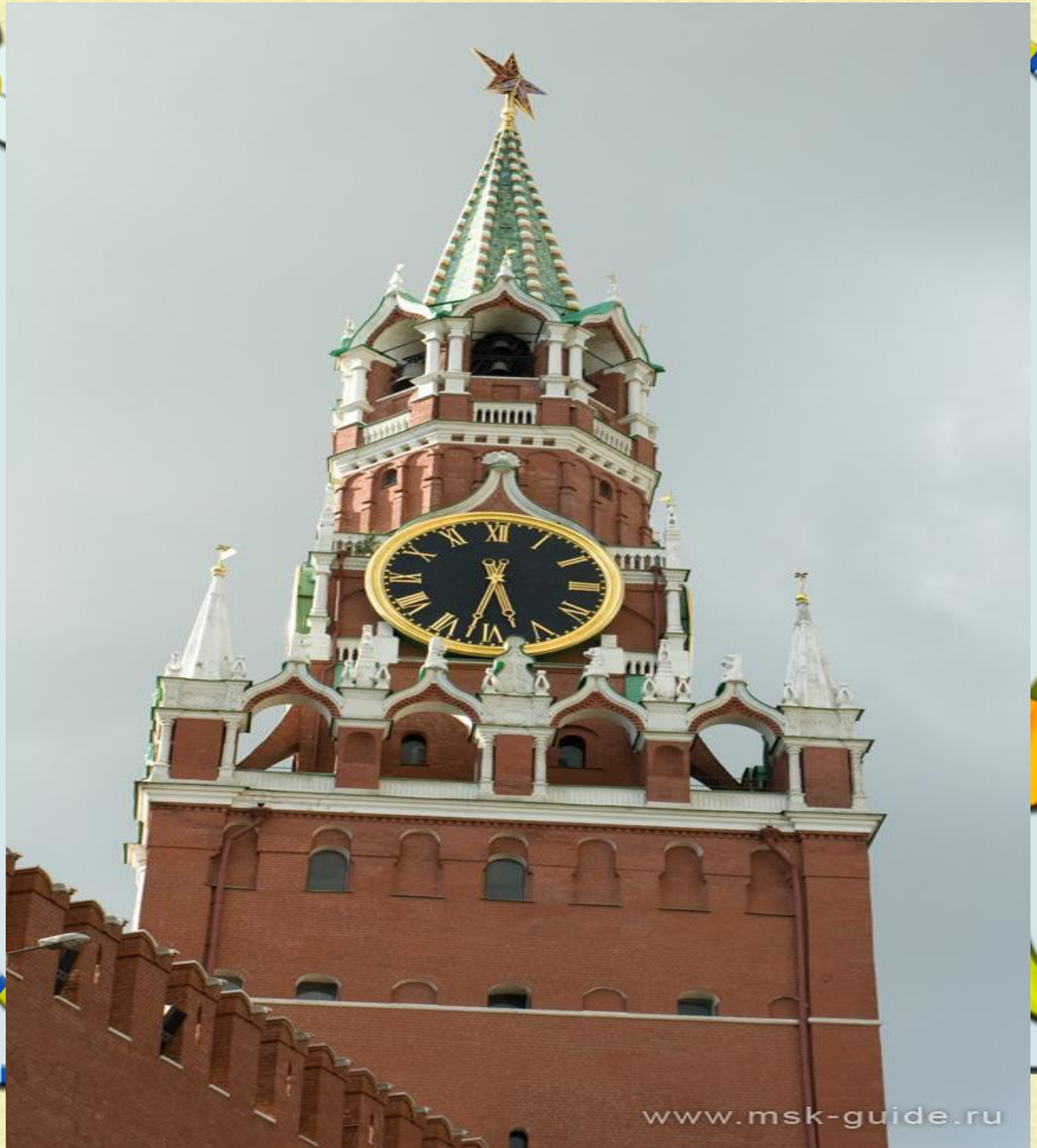
www.msk-guide.ru

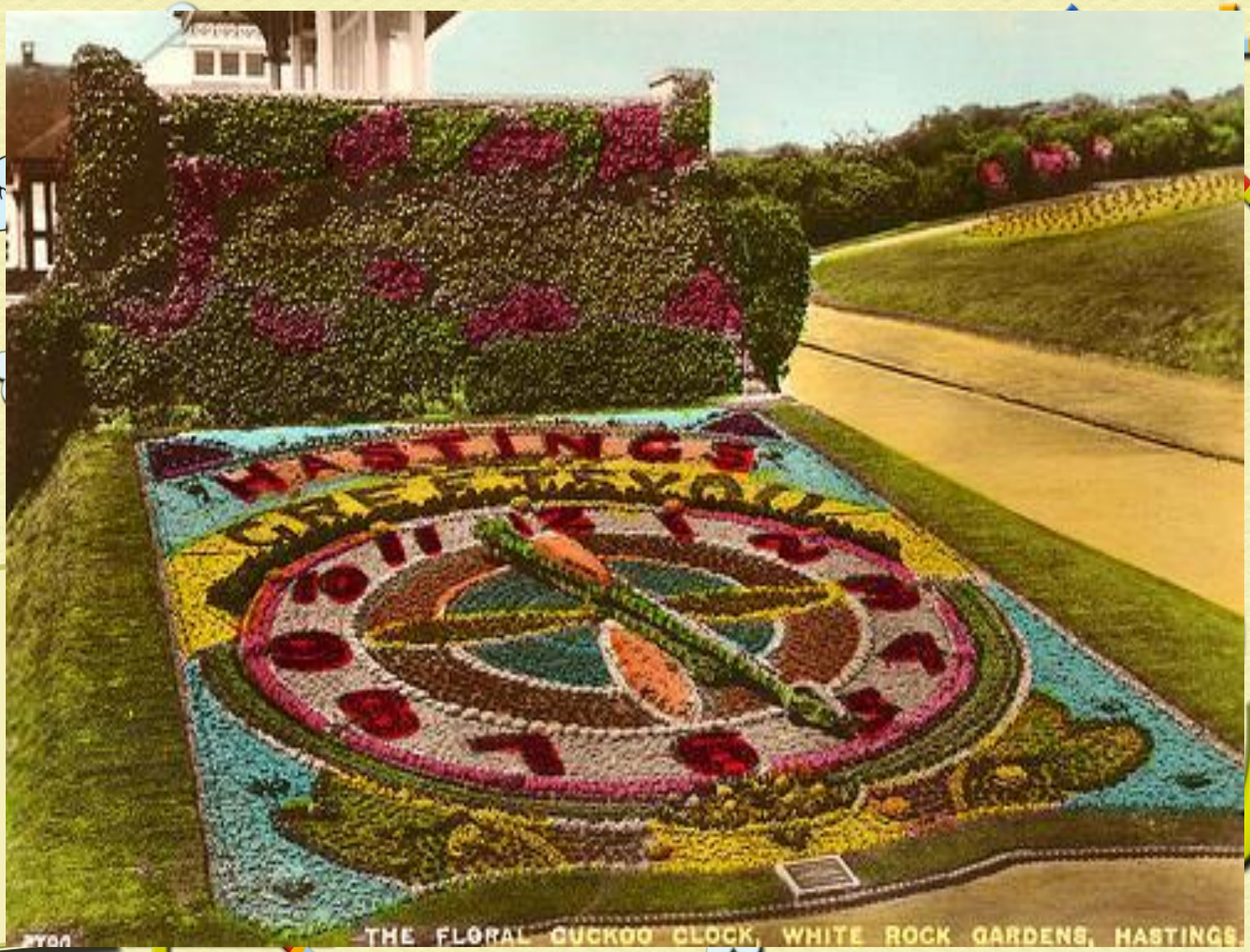
HASTINGS
THE FLORAL CUCKOO CLOCK, WHITE ROCK GARDENS, HASTINGS.

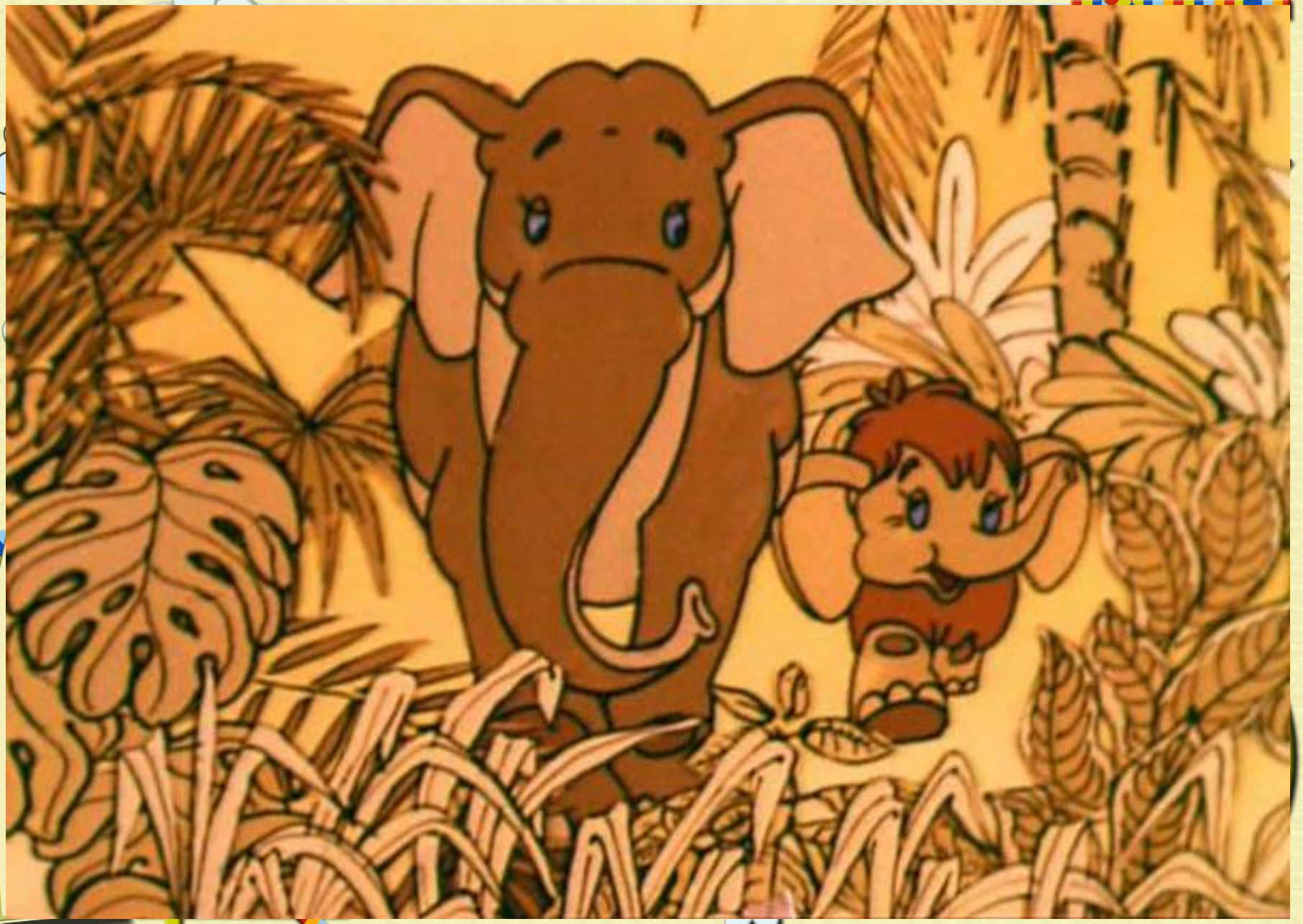

Домашнее задание

- стр.33 № 7. Инд.з. стр.35, № 8.

Спасибо за урок !