Тема: «Решение задач. Закрепление изученного материала.»

Цель: Повторить изученный материал: решение задач на нахождения числа по доле и доли по числу, знания таблицы умножения с числом 7.

Актуализация знаний. Математический диктант.

42, 5, 27, 9, 8

42 – А,

5 – Ф,

27 – Н,

9 – У,

8 - А

Пума – американский горный лев

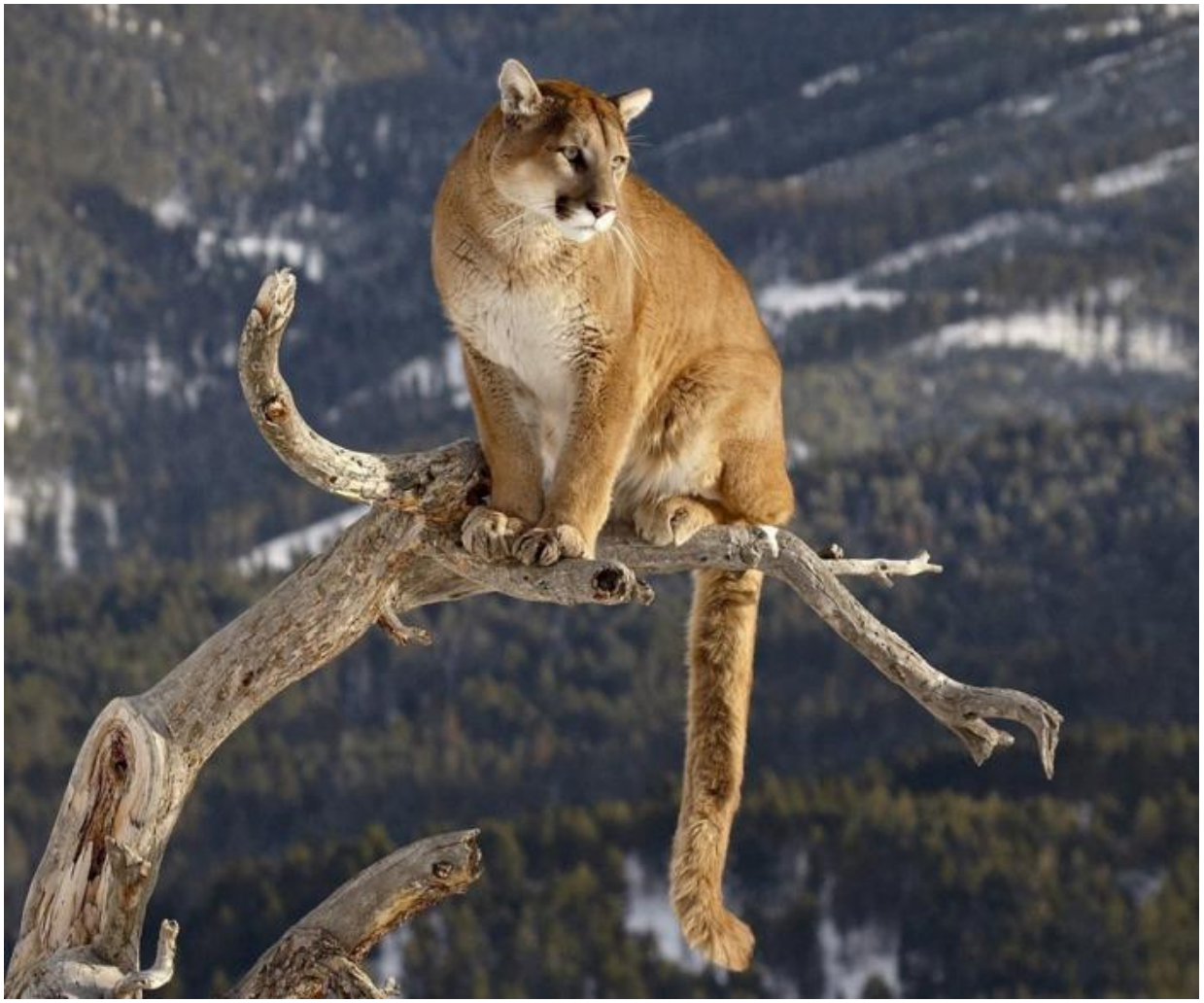

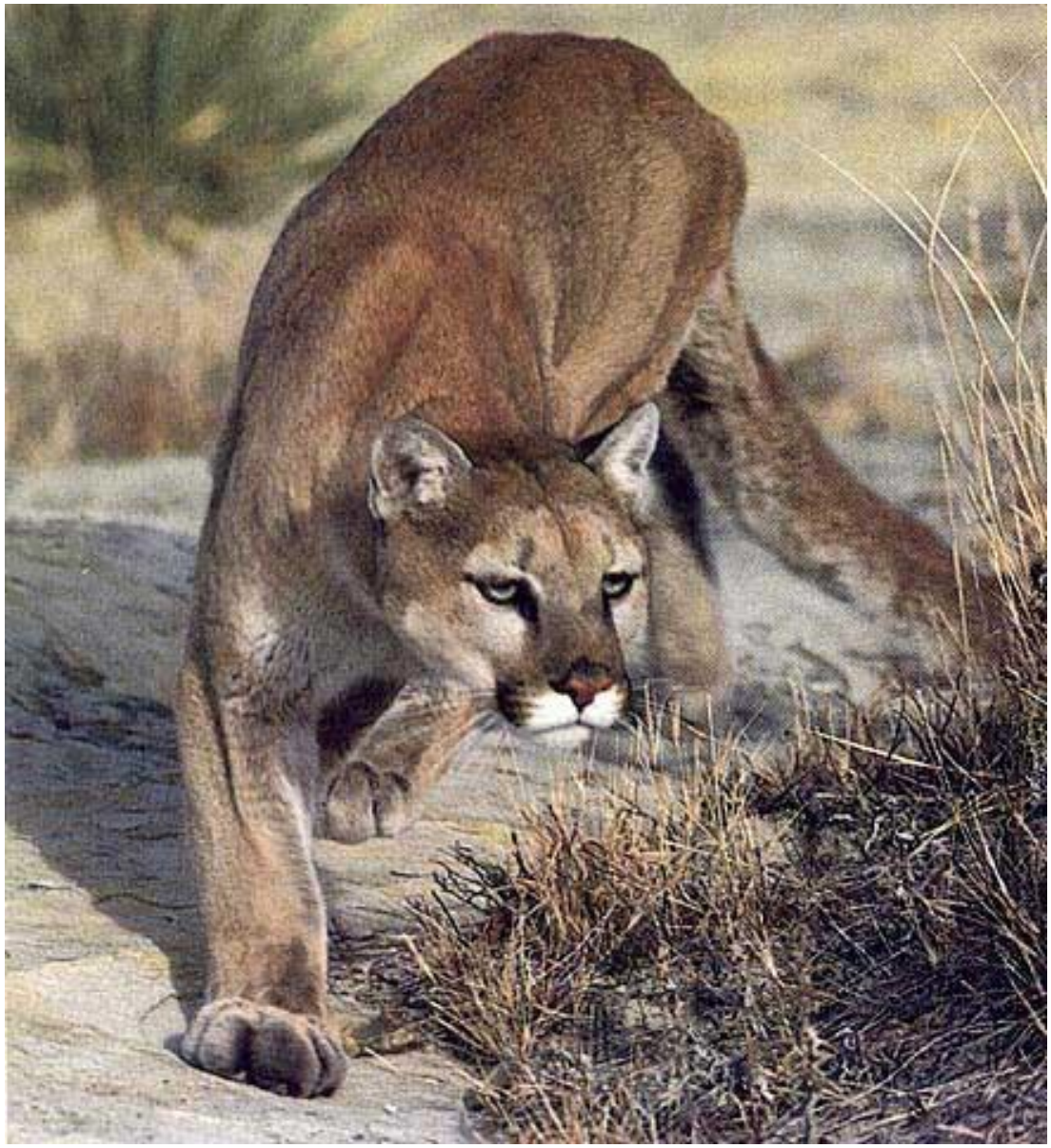

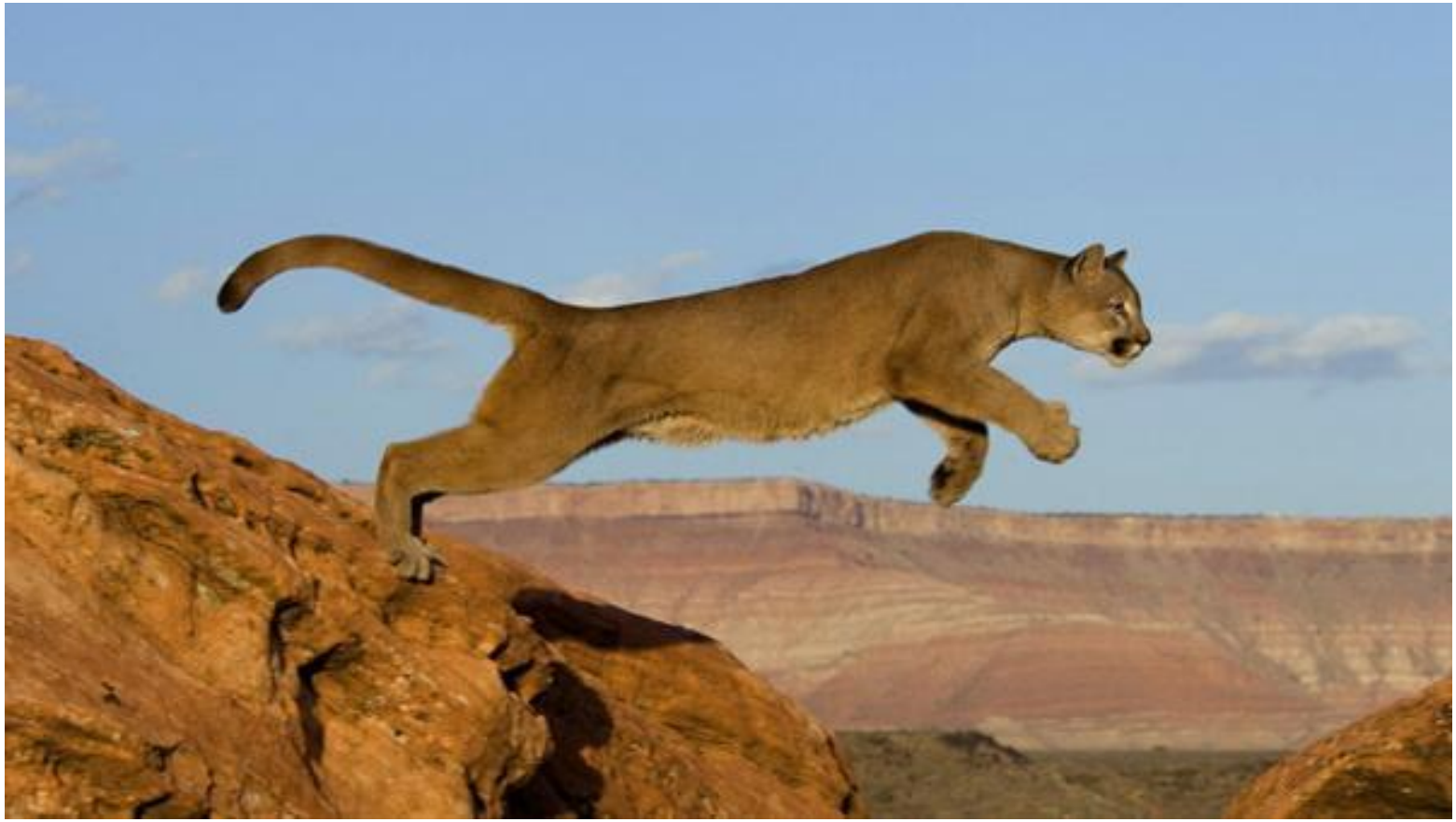

Антилопа

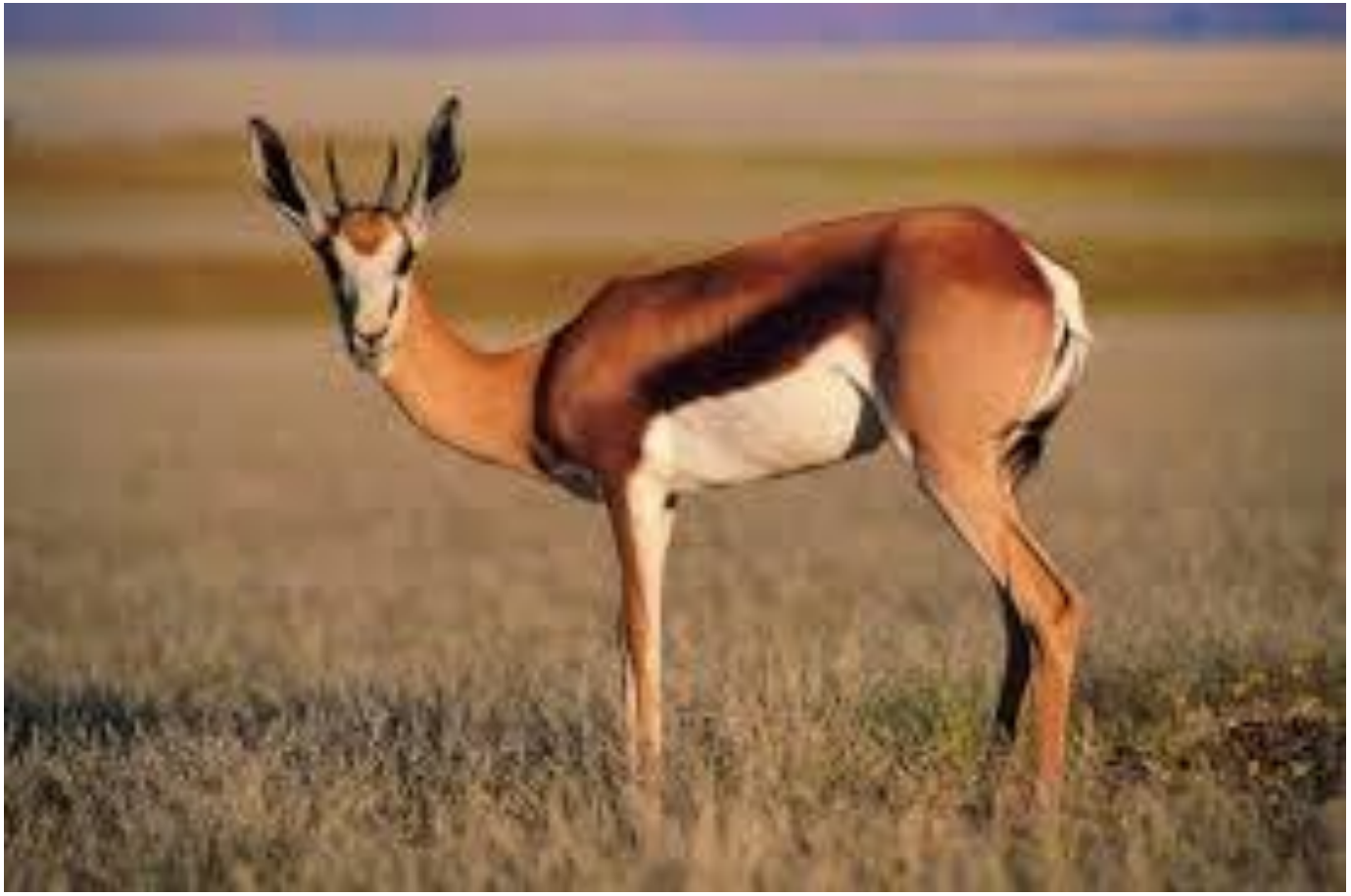

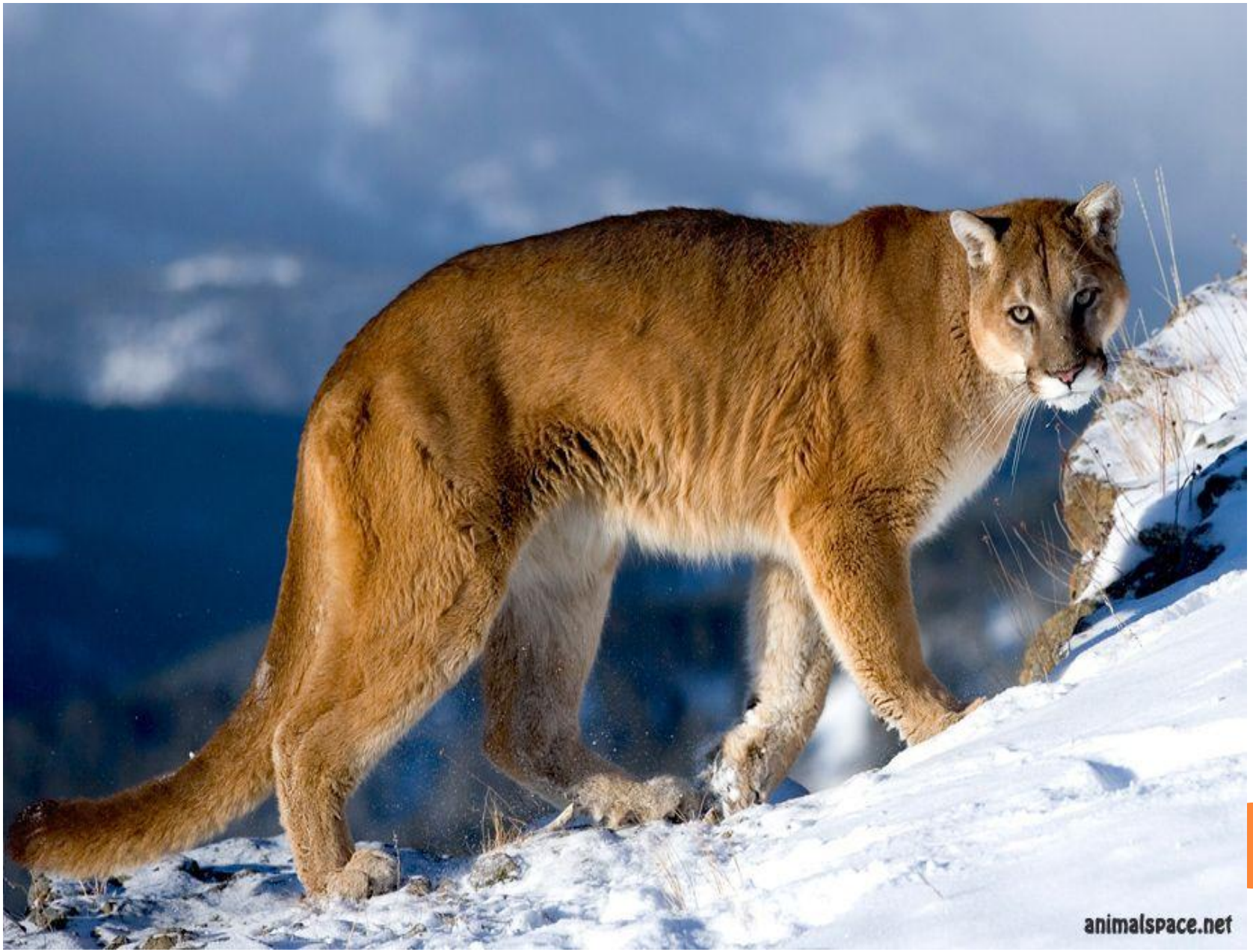
animalspace.net

Ягуар

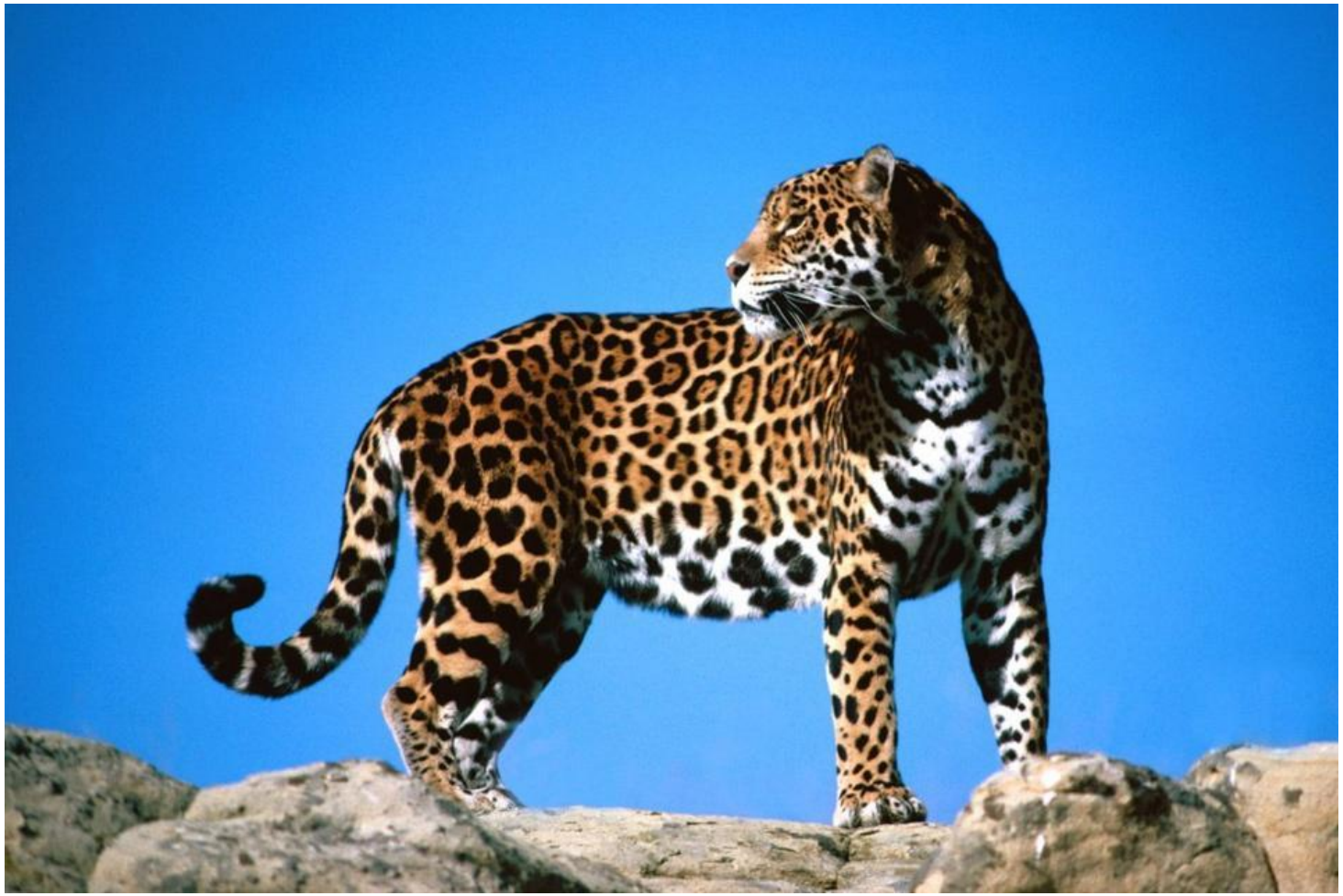

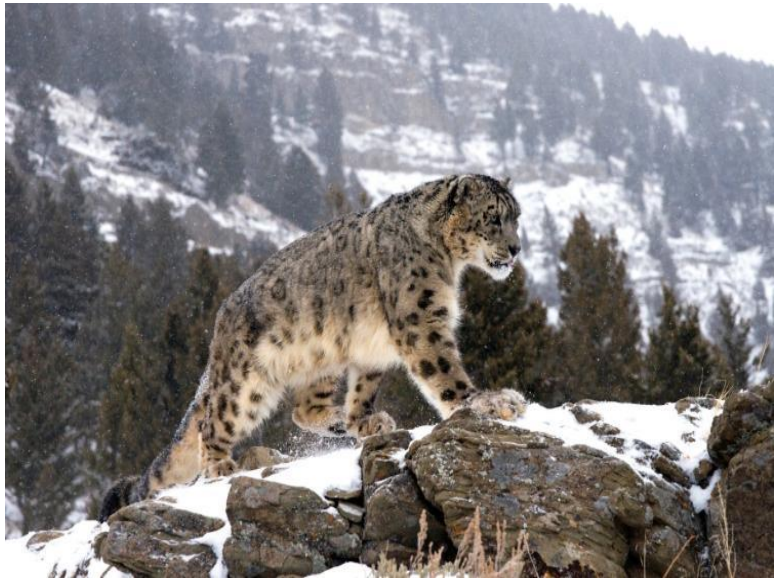

Снежный барс 40 кг

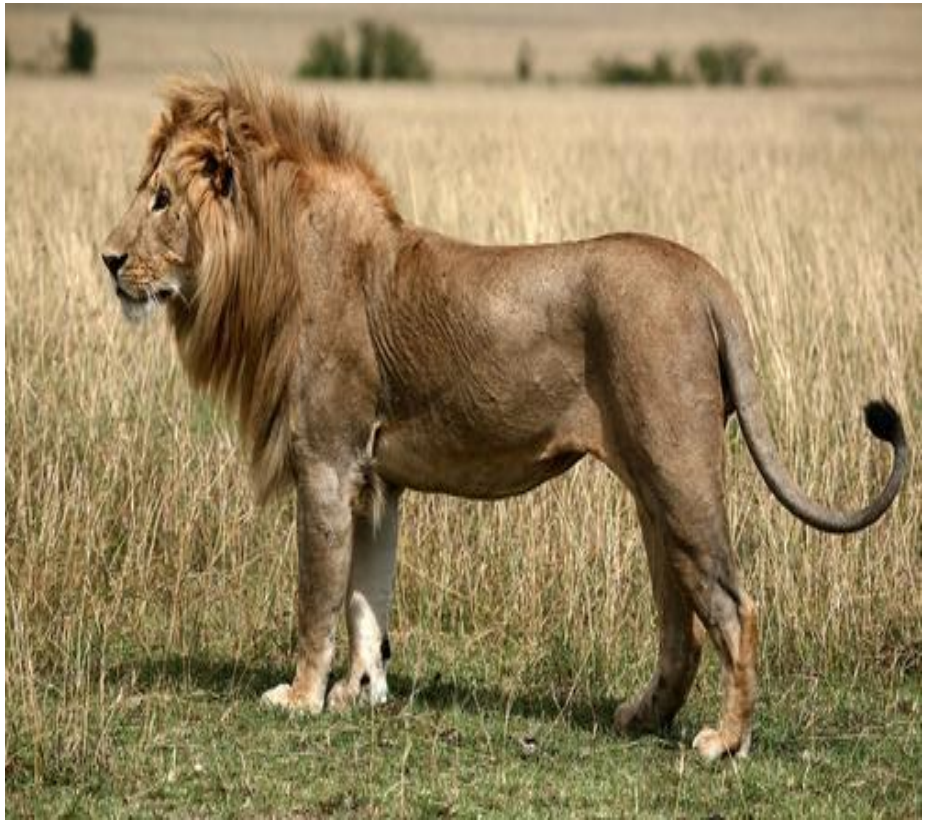

Лев 200 кг

Волк

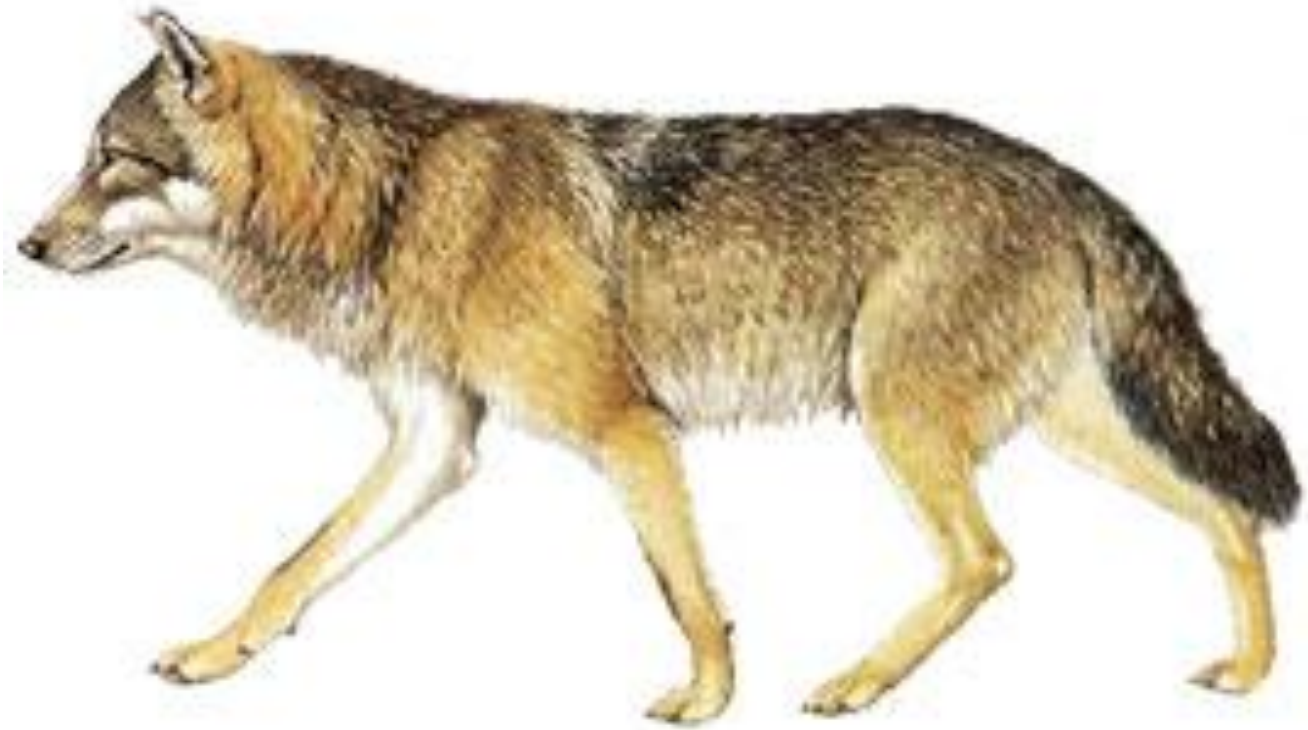

Медведица с медвежатами

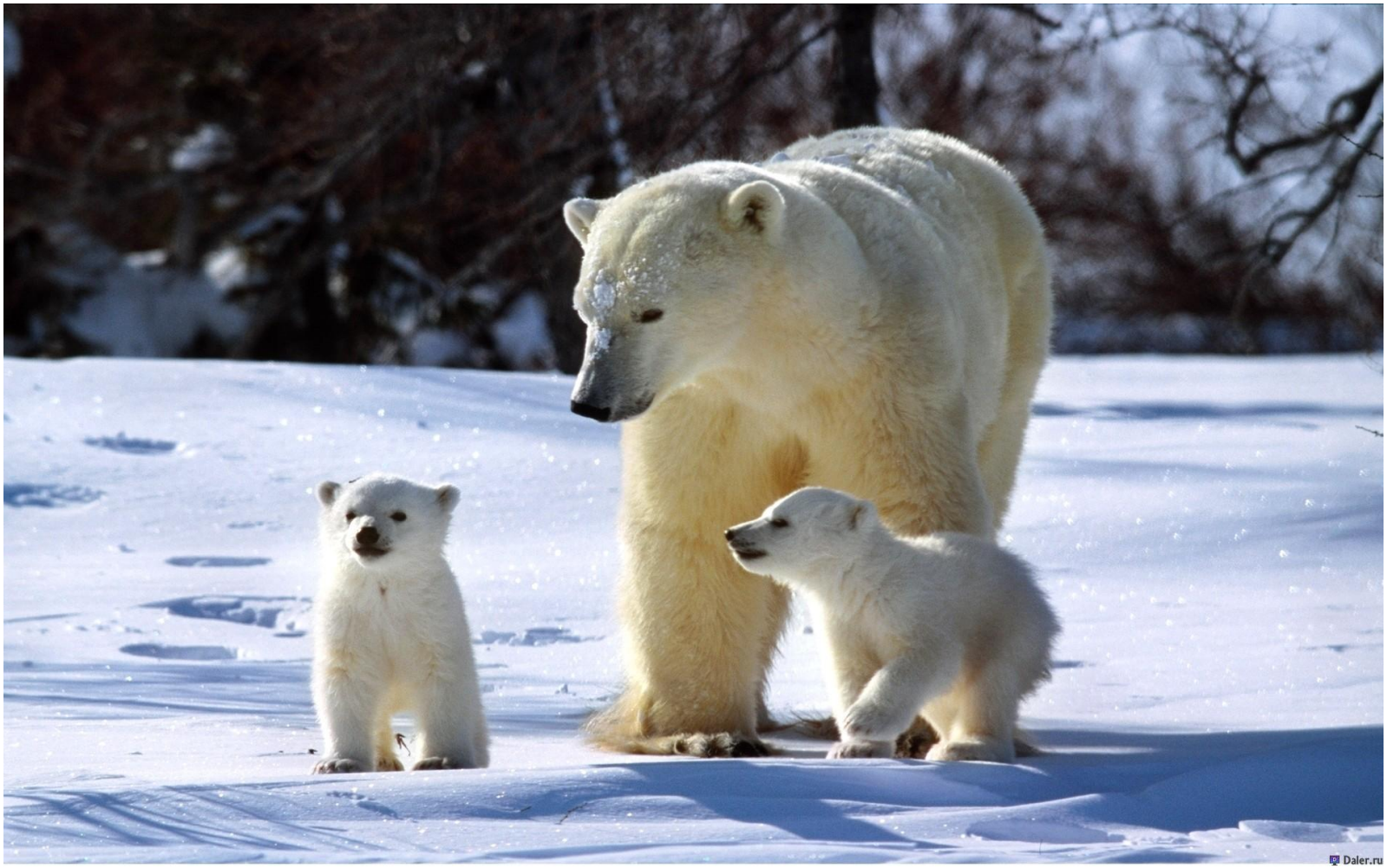

Повторение пройденного материала

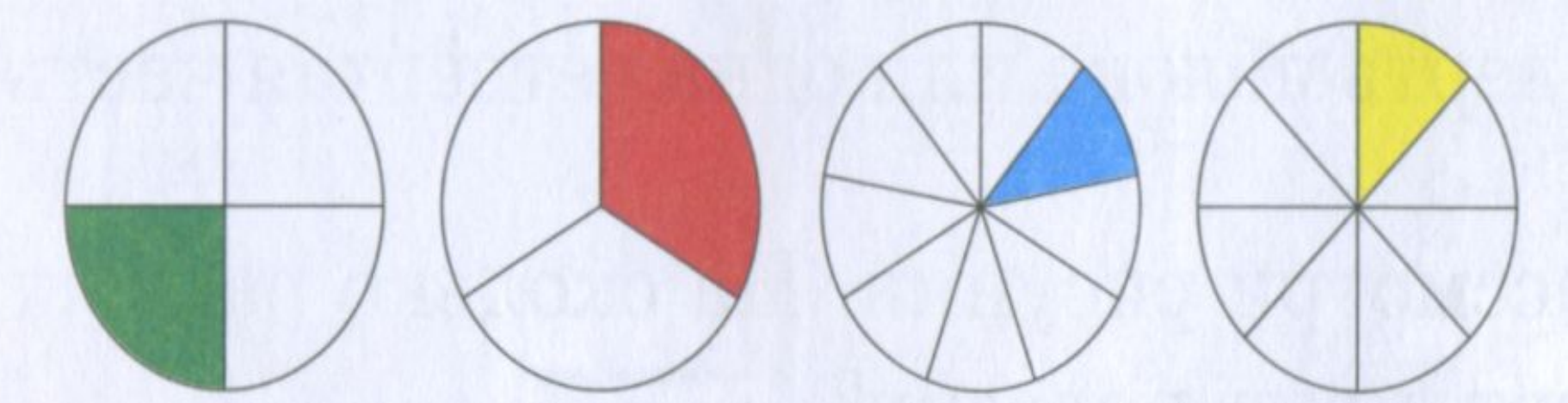

Вычисли, записывая выражения столбиком

1000 – 479 372 + 569 929 – 488 479 + 931

Работа в группах

Найти:

I группа

$\frac{1}{9}$ от 36 яблок;

II группа

$\frac{1}{7}$ от 21 конфеты;

III группа

$\frac{1}{5}$ от 30 кг слив;

Рефлексия

Мне все понятно.

У меня есть вопросы.

Мне не понятно.

Домашнее задание: стр.75 №6