«Плоские и объёмные фигуры».

Подари улыбку другу

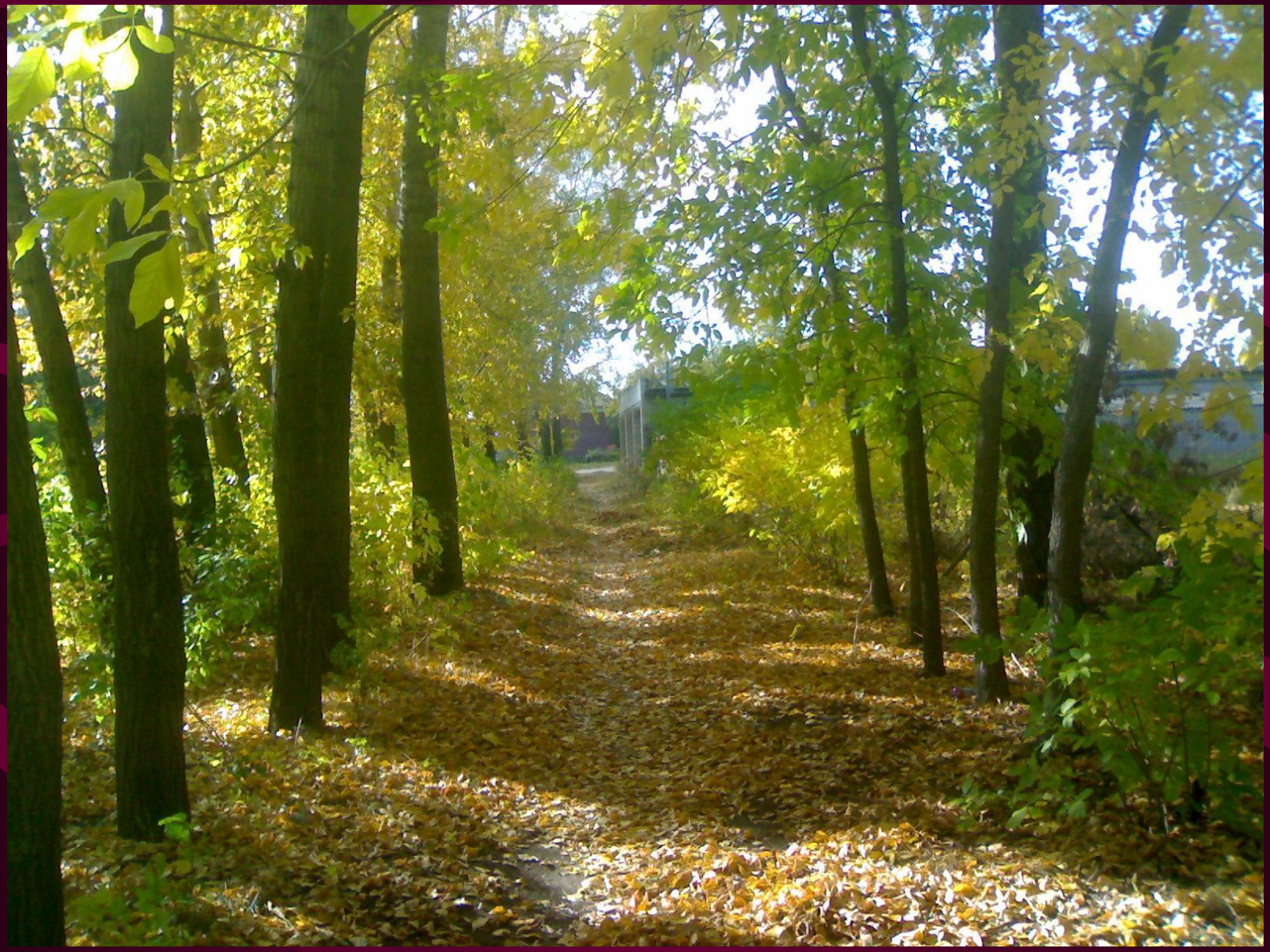

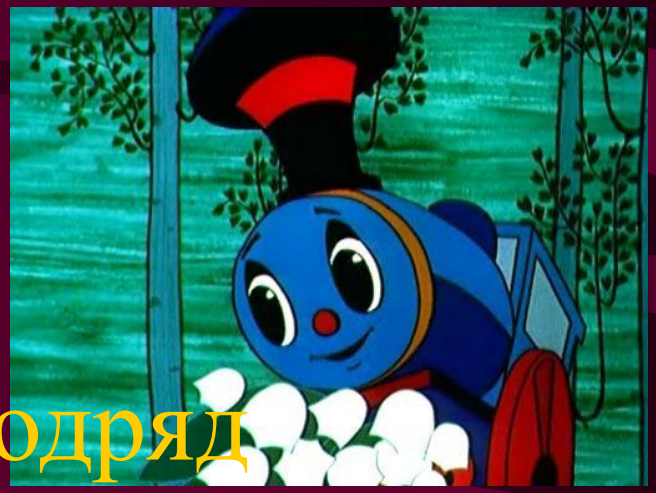

Что за домики подряд
На колёсах стоят.
Подбежал к ним сам собой
Самовар с трубой
Ухватил, покатил,
И след простыл!

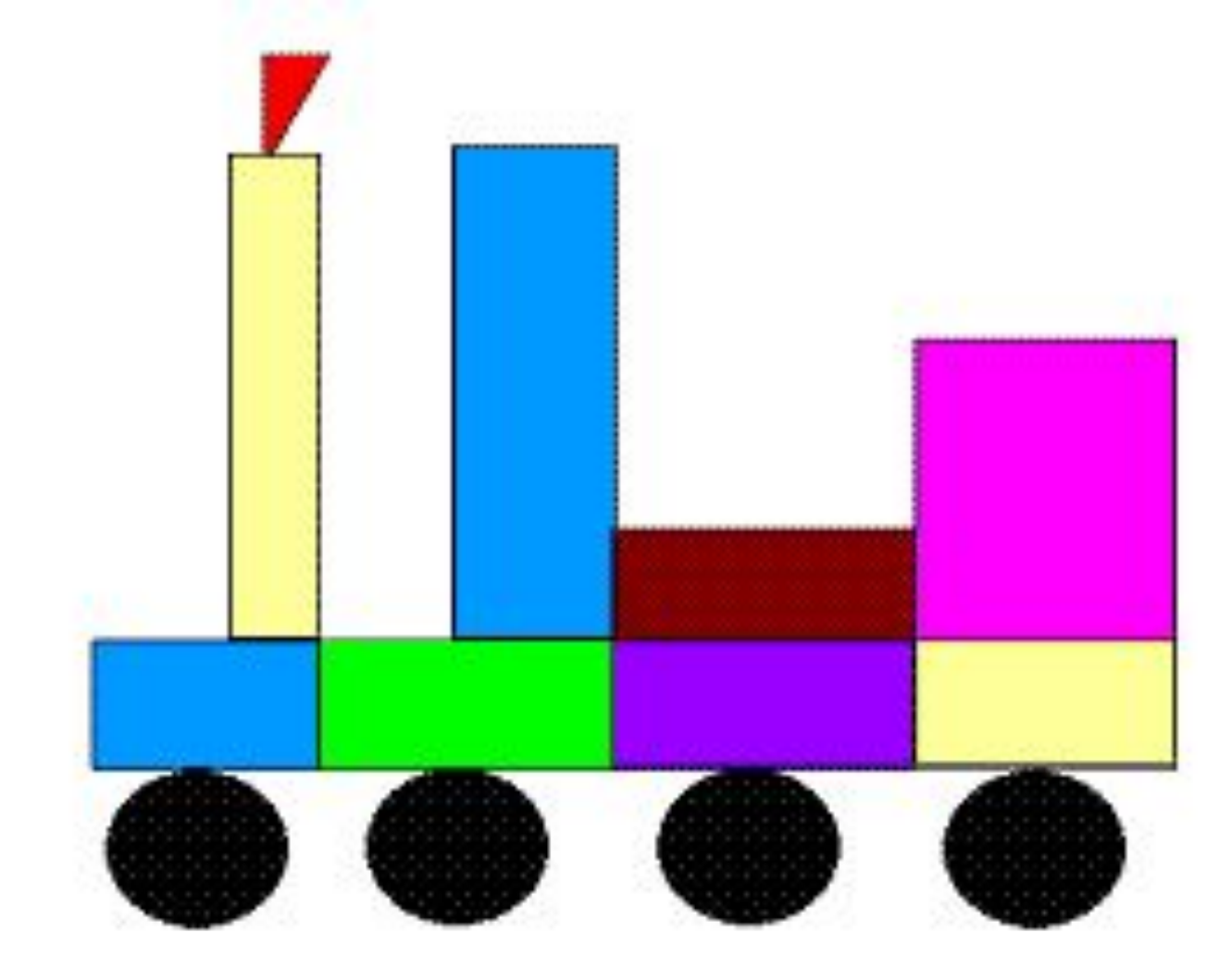

Из каких геометрических фигур состоит наш поезд?

Под кустами у реки
Жили майские жуки:
Дочка, сын, отец и мать.
Кто их может сосчитать?

4

У куклы 5 нарядных платьев,
Какое нынче надевать ей?
Есть у меня цветная шерсть –
Свяжу, и платьев будет…

6

В класс вошла Маринка,
А за ней – Аринка.
А потом пришел Игнат.
Сколько стало всех ребят?

3

В гнезде у синичек
Лежат семь яичек.
Мама-синичка
Положила еще два яичка.
Сколько яичек
В гнезде у синичек?

9

На пасеке три медвежонка
Играли в прятки у бочонка.
Один в бочонок еле влез,
А сколько убежало в лес?

2

Начертите по клеточкам в тетради эту фигуру

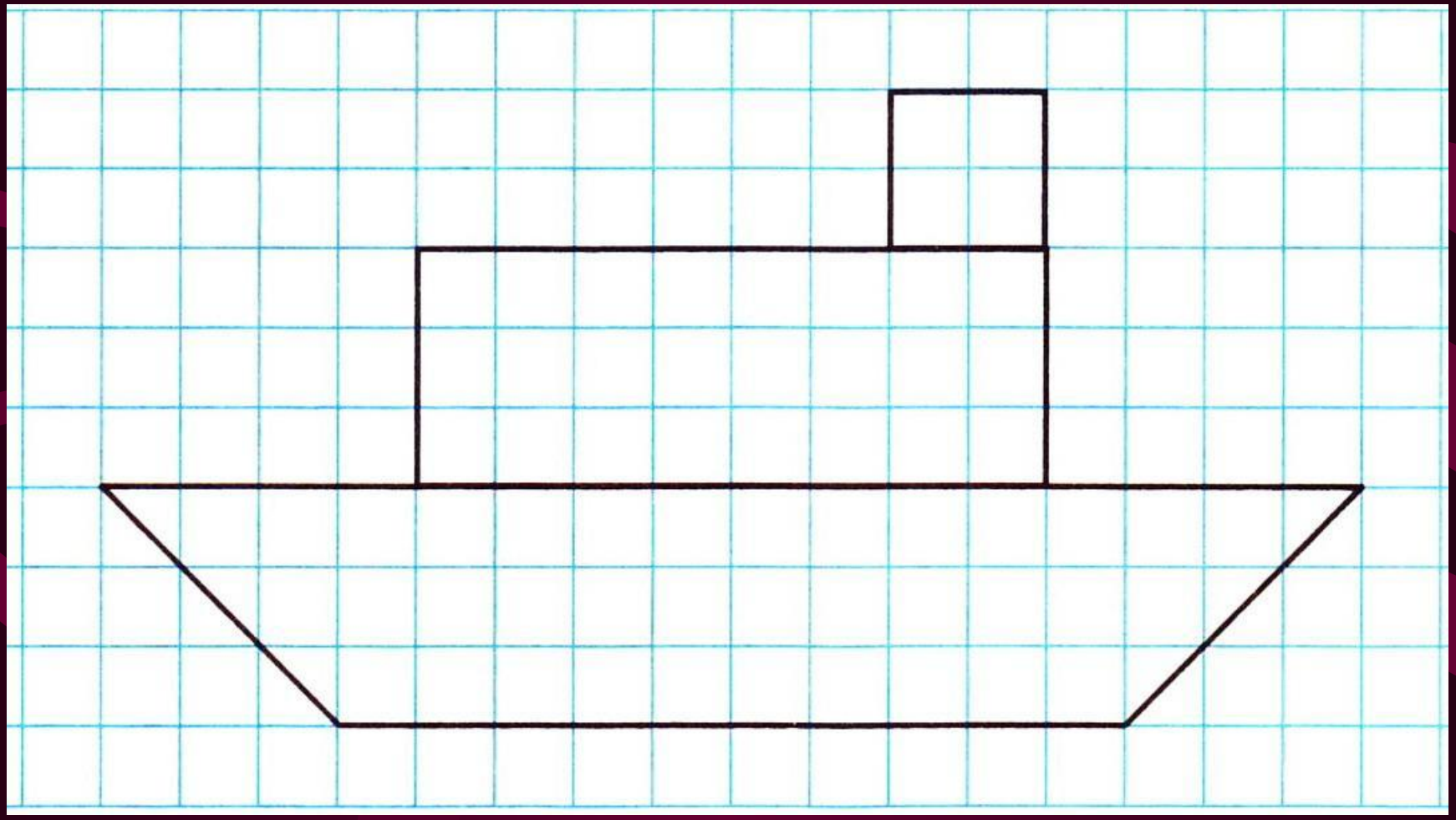

Вылепите из пластилина одну из фигур

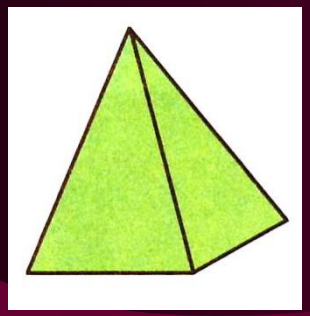

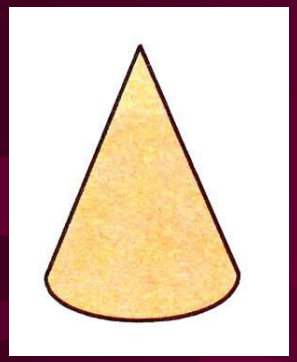

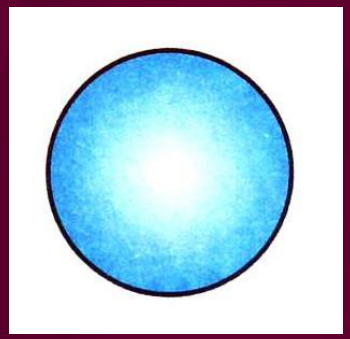

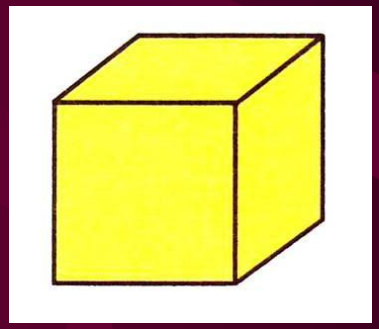

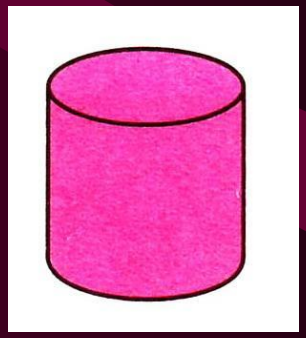

Плоскость

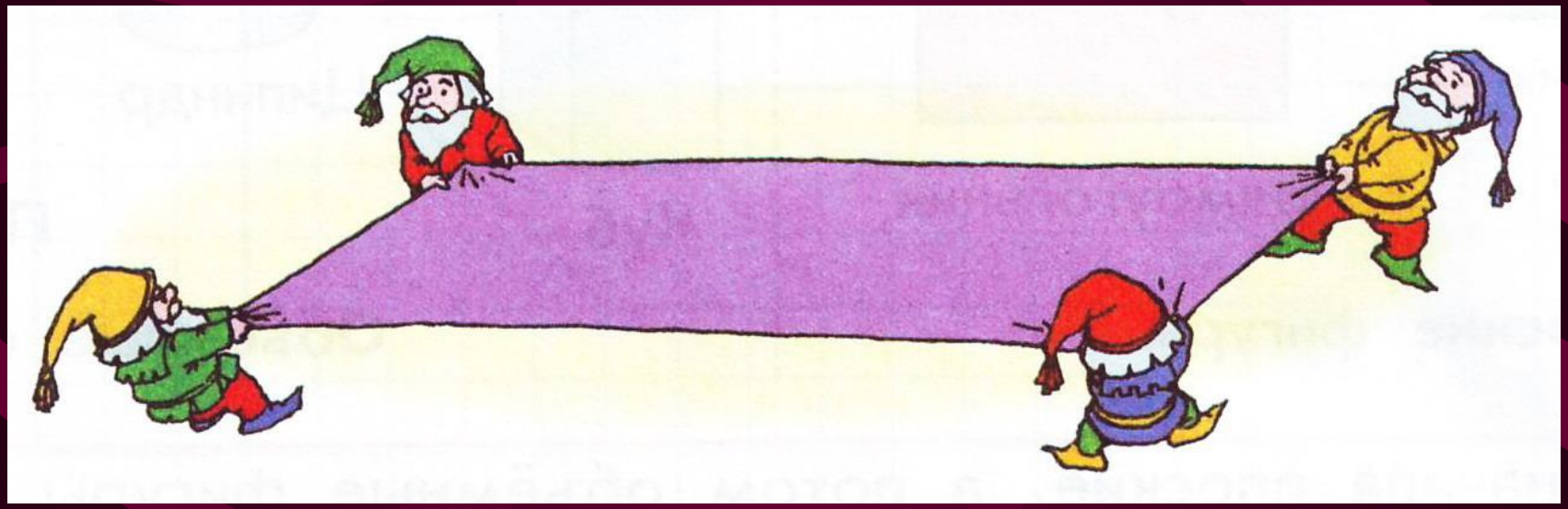

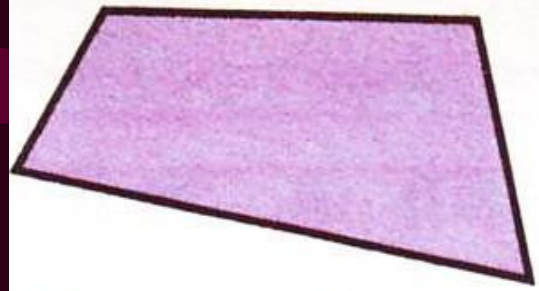

Четырёхугольник

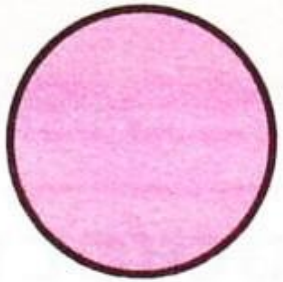

Круг

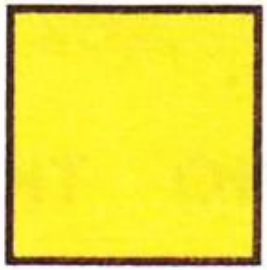

Квадрат

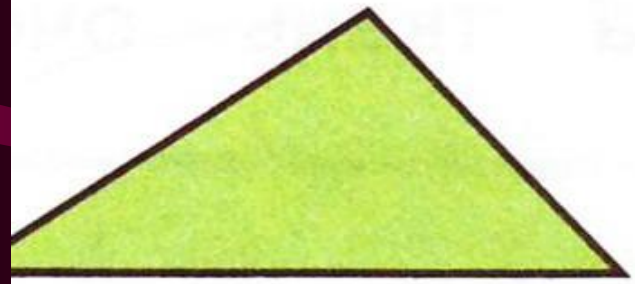

Треугольник

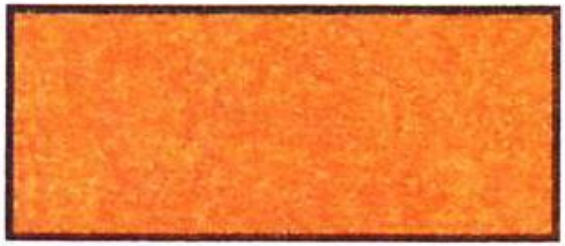

Прямоугольник

Плоские фигуры

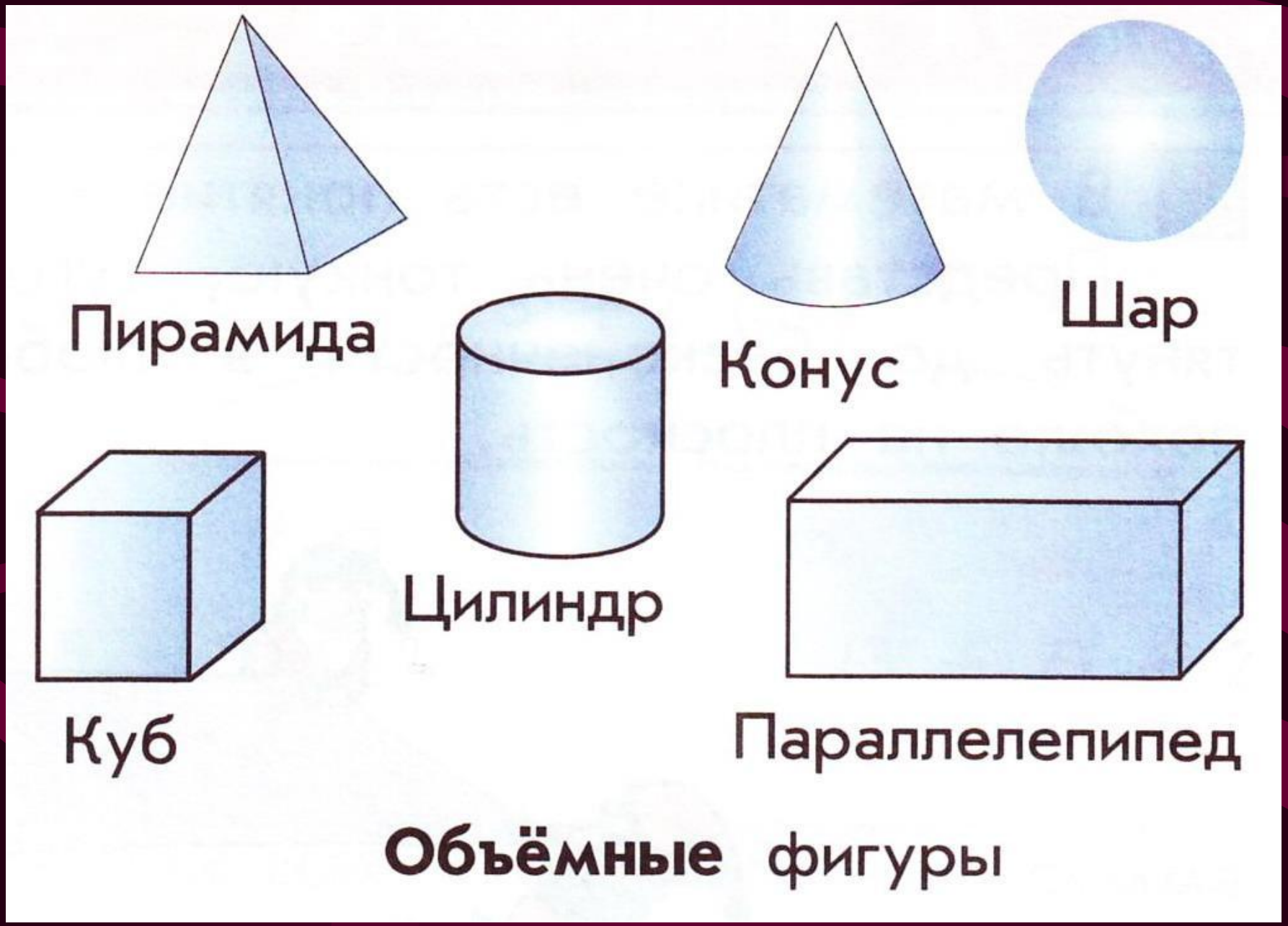
Пирамида
Конус
Шар
Цилиндр
Куб
Параллелепипед
Объёмные фигуры

Назови объёмную фигуру:

телевизор

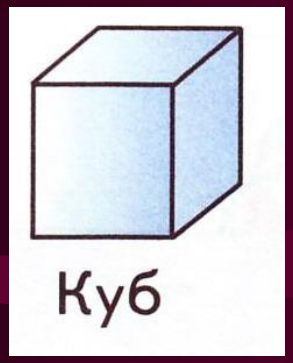

карандаш

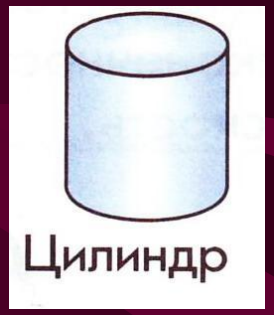

яблоко

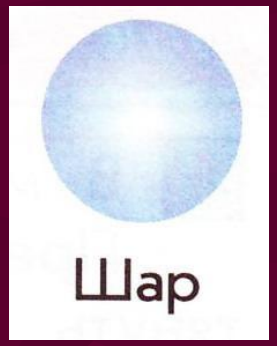

мяч

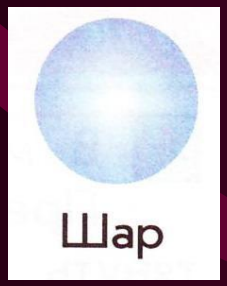

холодильник

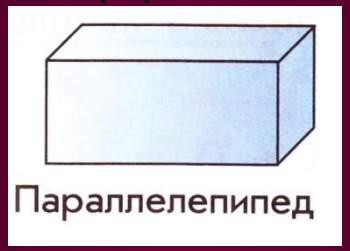

пирамидка

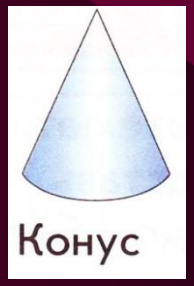

На какие группы можно разбить фигуры?

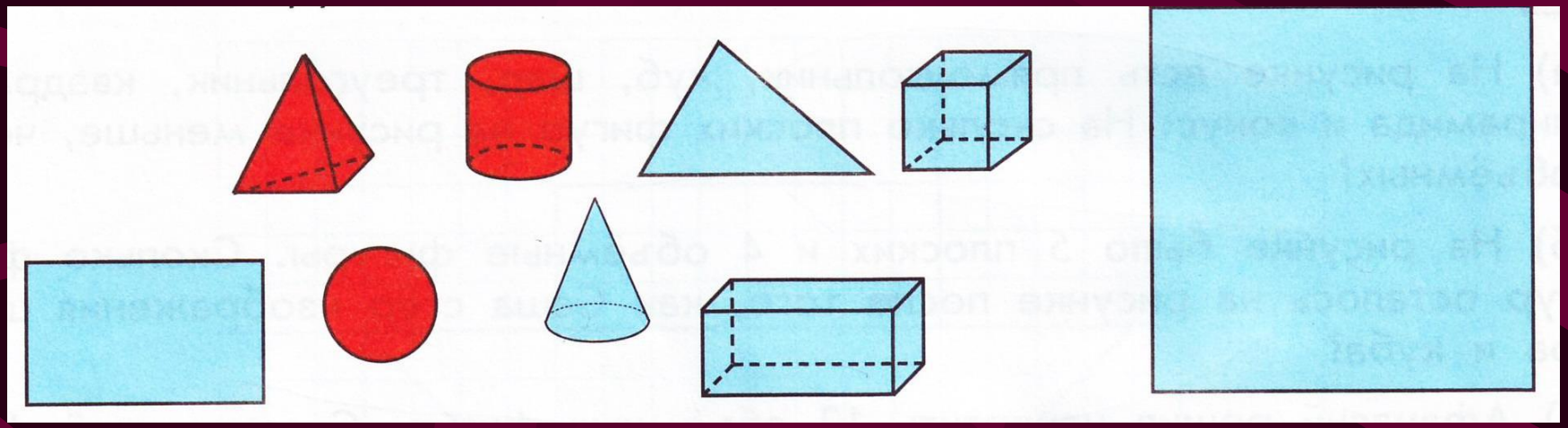

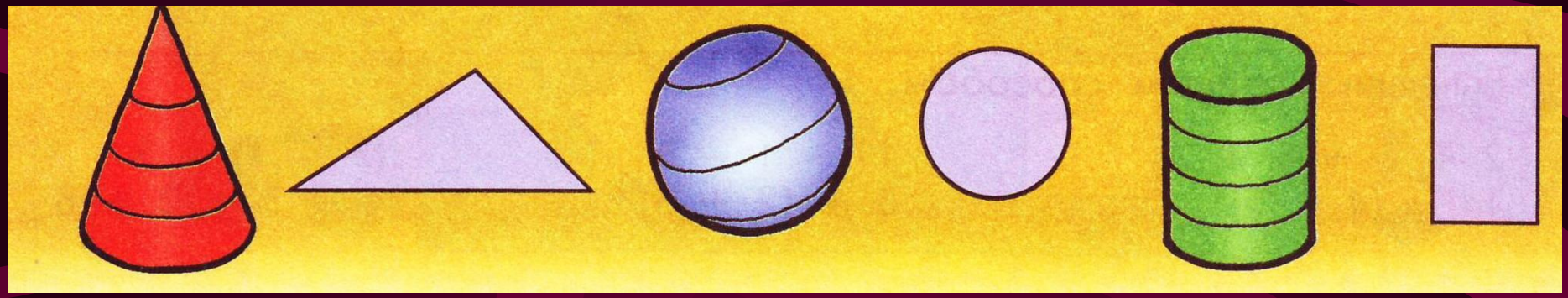

Назовите эти 6 фигур.
Что с ними можно сделать?

Назовите одним словом эти фигуры.

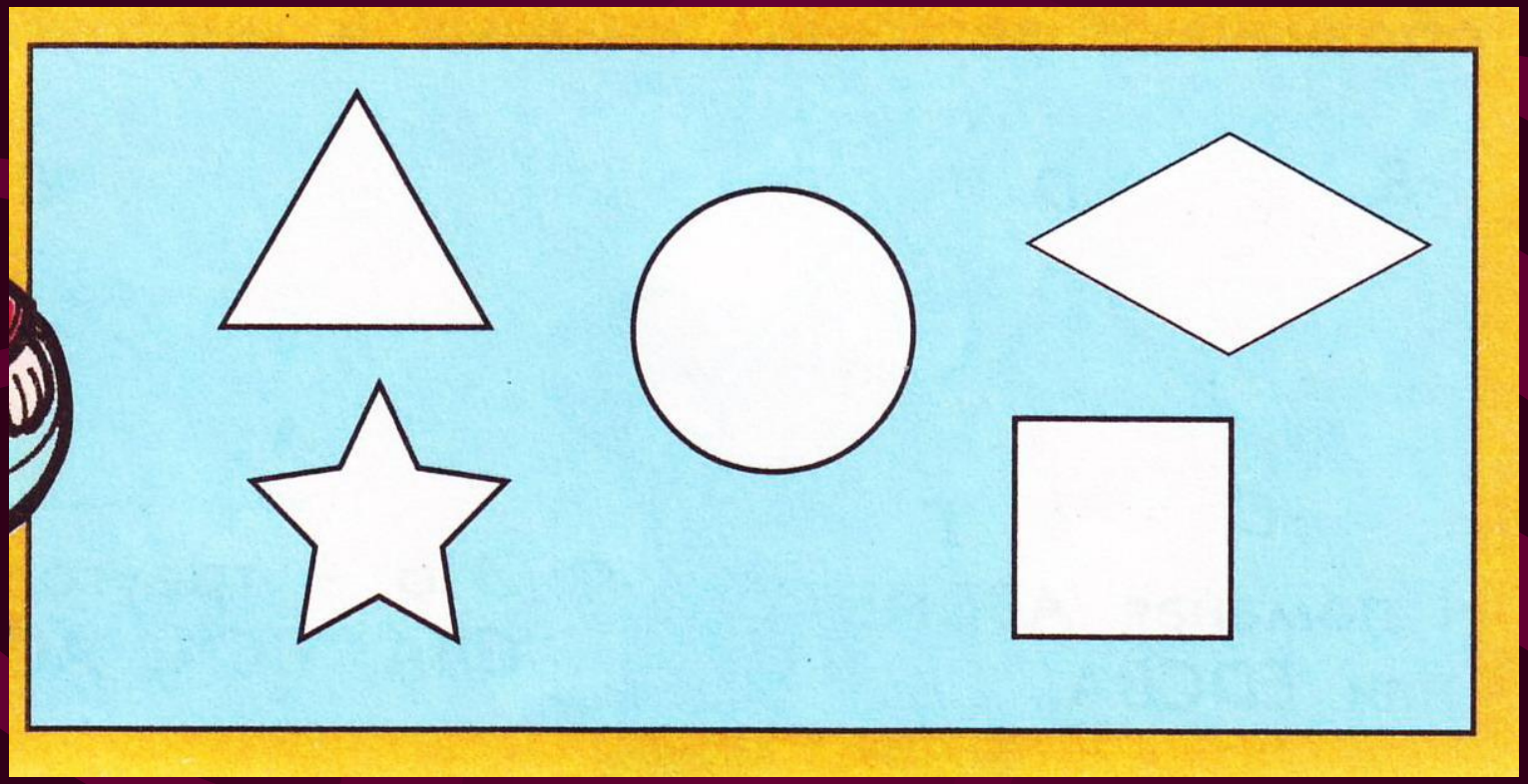

Назовите только те фигуры окружающего мира, которые похожи на объёмные геометрические фигуры под рисунком

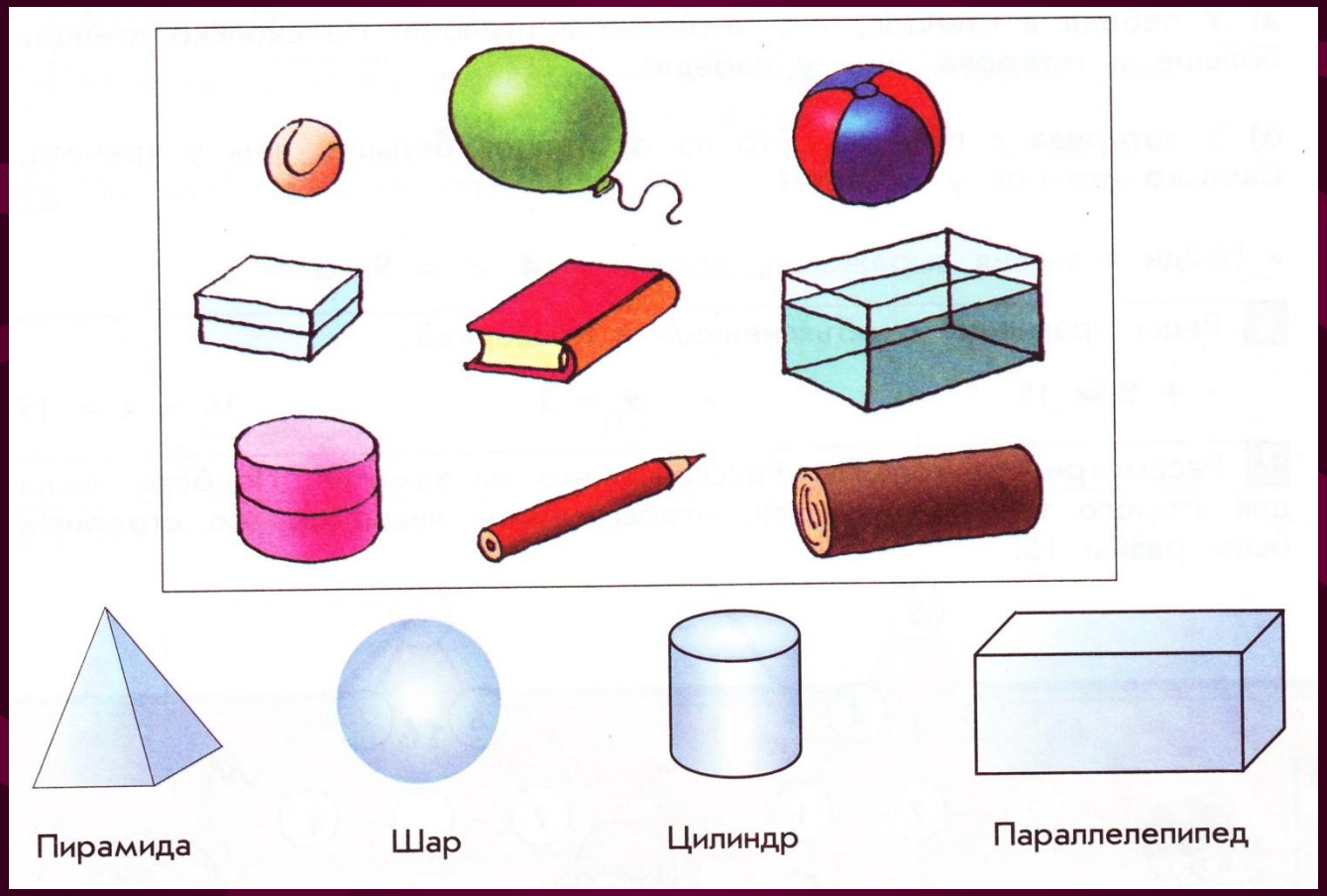

Подберите нужные предметы в каждую строку в таблице

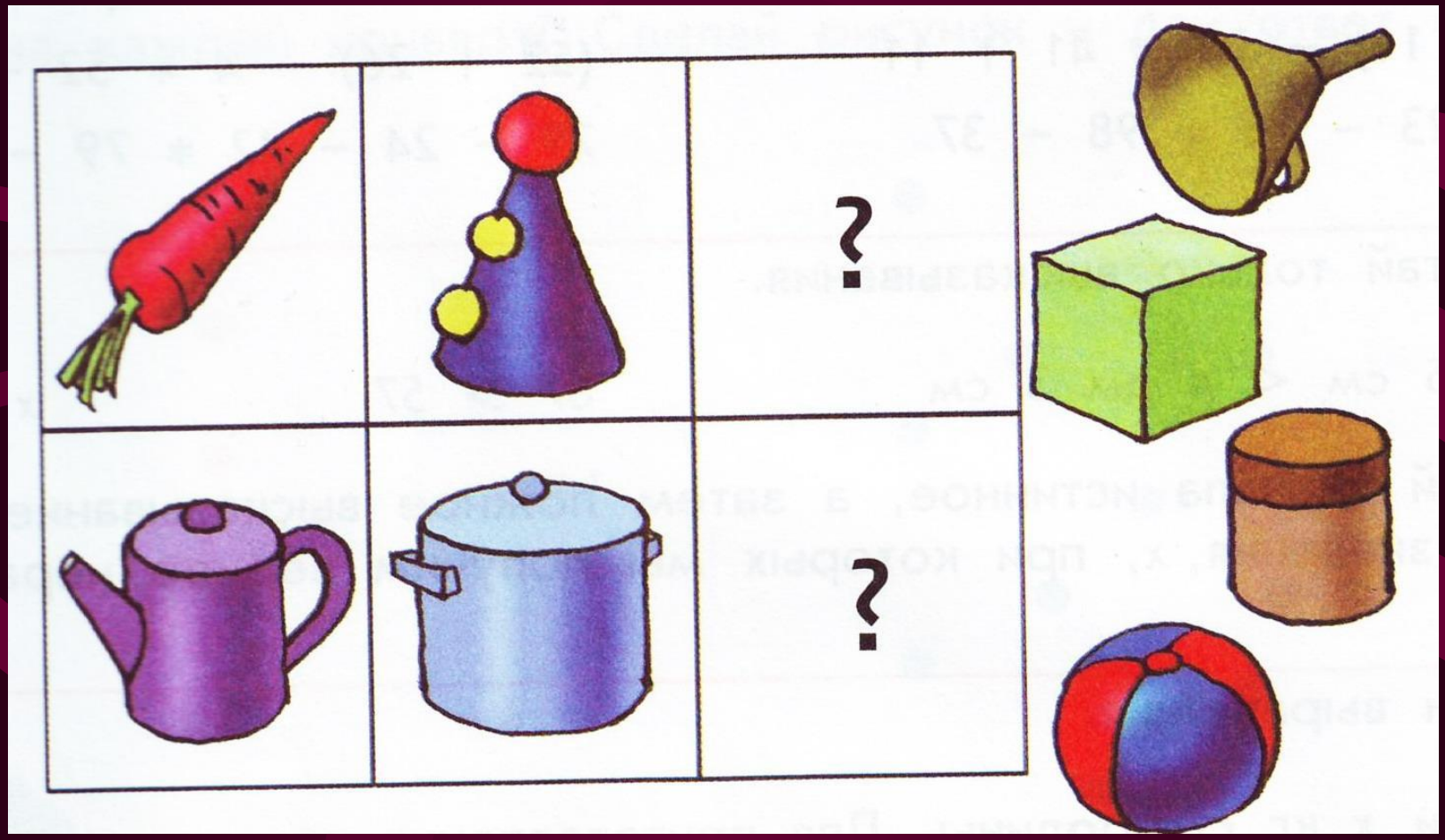

Догадайтесь, какие фигуры оставили свой след на плоскости

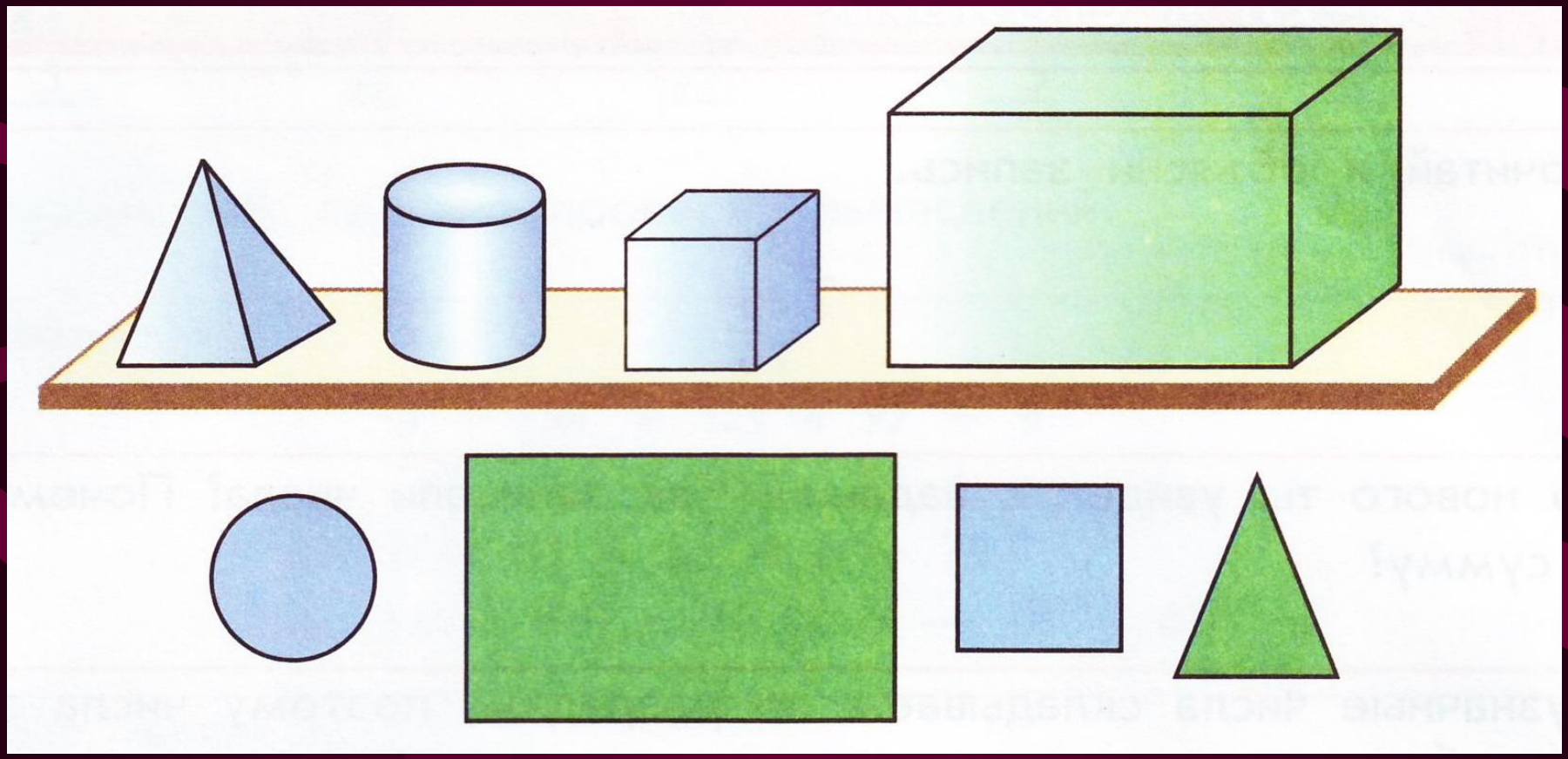

Задачки:

На рисунке есть прямоугольник, куб, шар, треугольник, квадрат, пирамида и конус. На сколько плоских фигур на рисунке меньше, чем объёмных?

на 1

На рисунке было 5 плоских и 4 объёмных фигуры. Сколько фигур осталось на рисунке после того, как Саша стёр изображения шара и куба?

7 фигур

Афанасий решил начертить 12 объёмных фигур. Сколько ещё фигур ему осталось начертить, если он уже начертил 3 пирамиды и 6 конусов?

3 фигуры

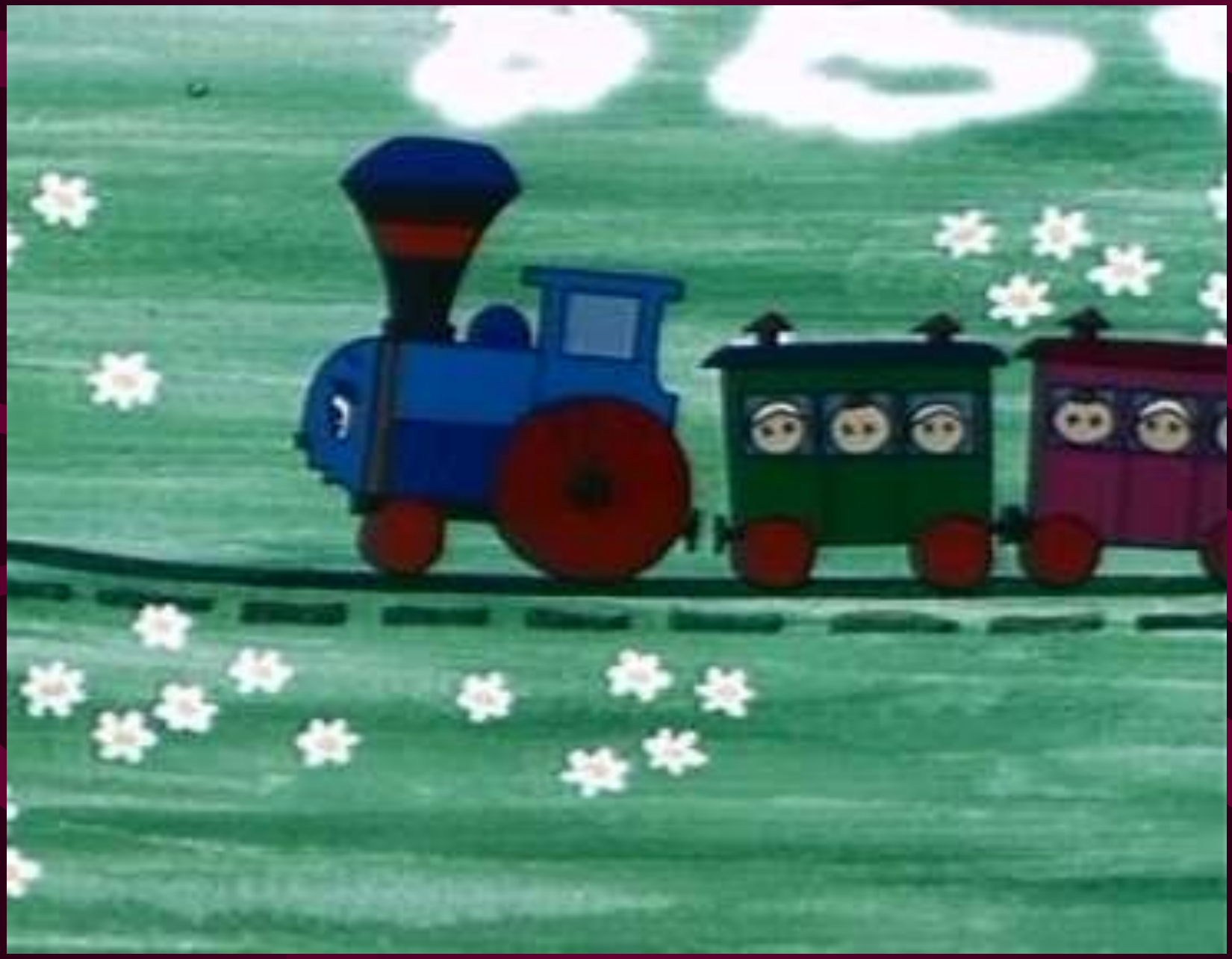

Найдите значения выражений удобным способом

$18 - 8 + 4 = 14$

$17 - 3 + 4 = 10$

$6 + 6 - 2 = 10$

$9 + 5 - 4 = 10$

$5 + 3 + 7 = 15$

$8 + 2 + 3 = 13$

Спасибо! Вы поработали успешно!!!