КГУ «Средняя школа №10»

Считаем по два.

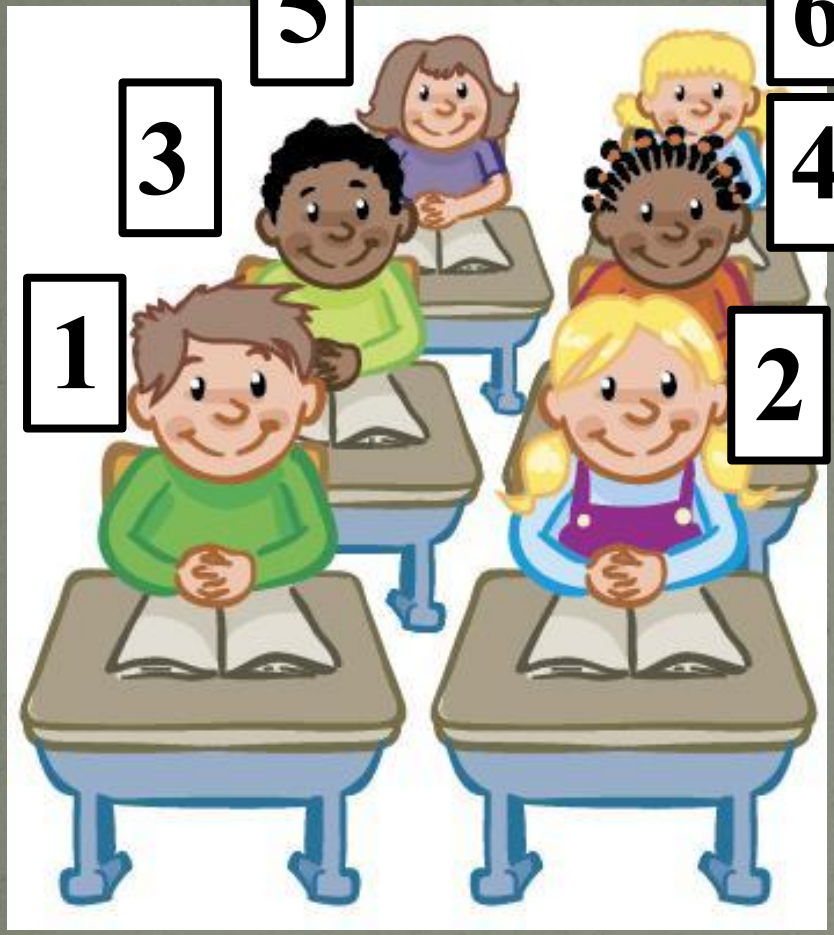

Рогачева В.В.

5
3
1
2

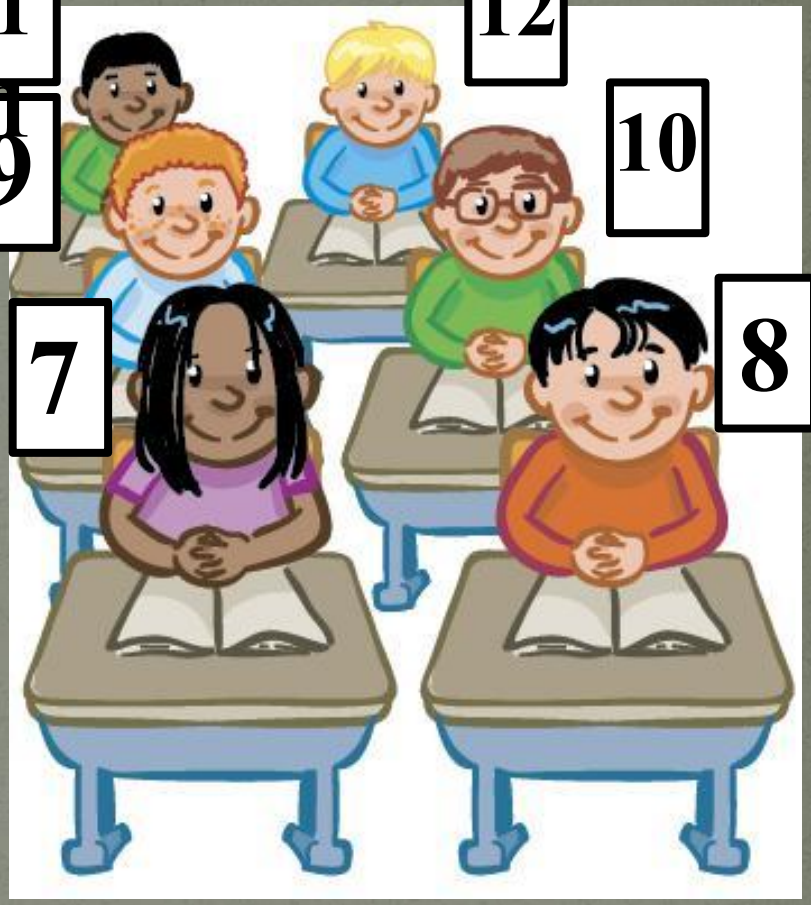
6
4
1
9
12
10
7
8

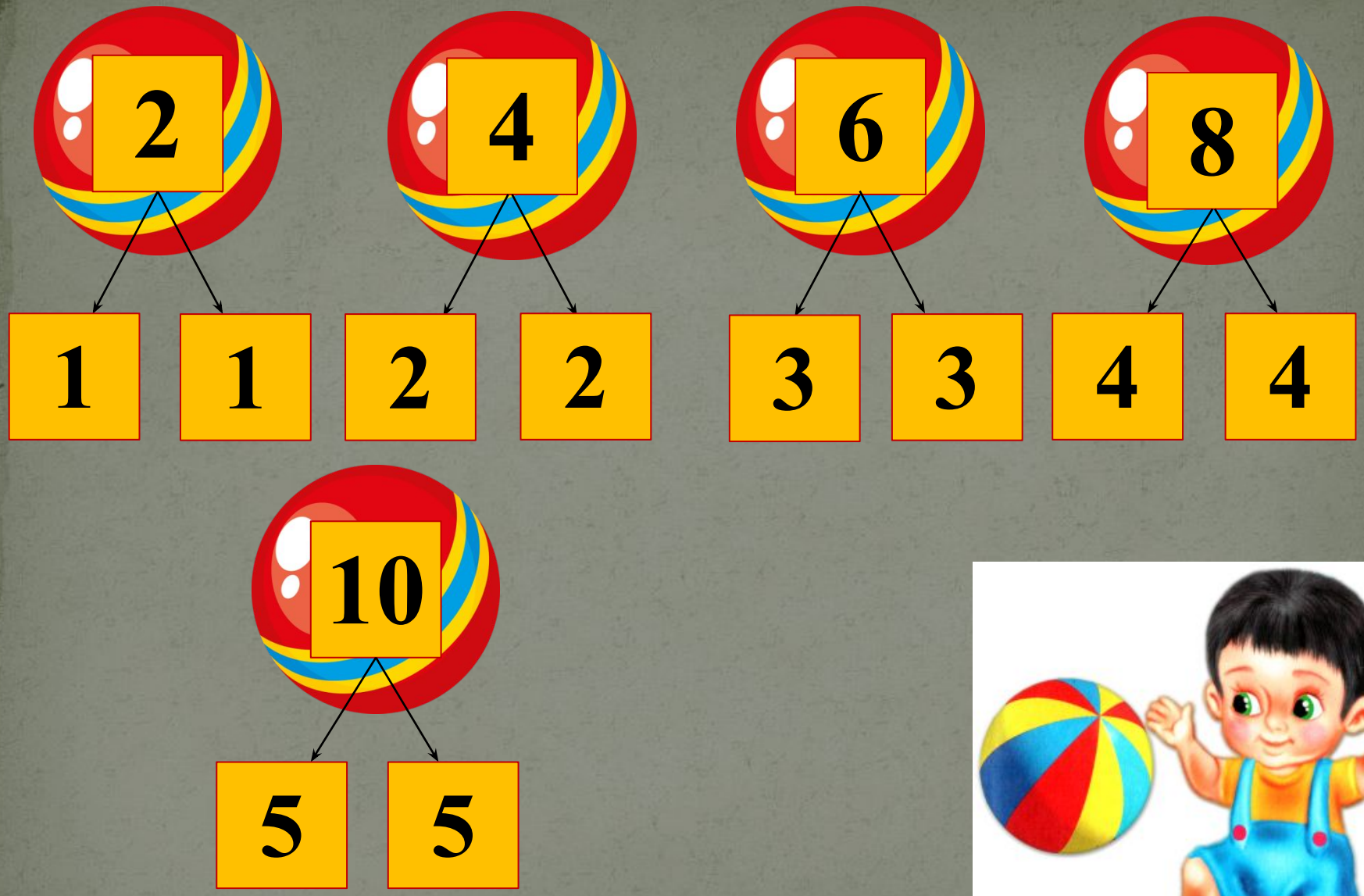
2
1
1
4
2
2
6
3
3
8
4
4
10
5
5

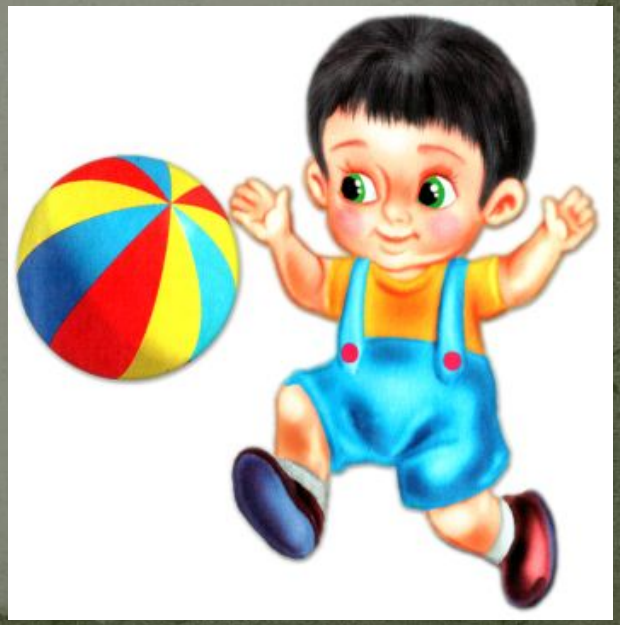

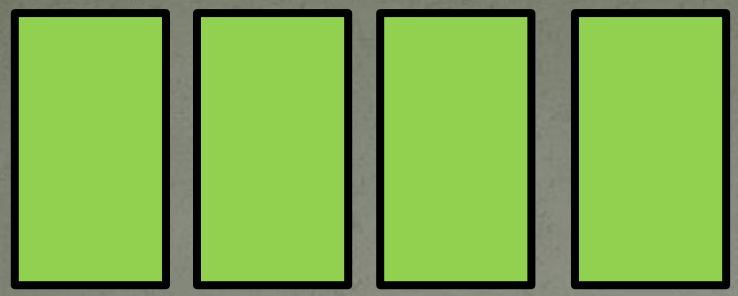

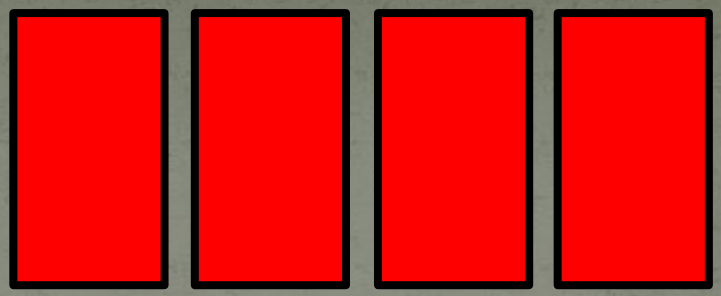

Считаем по два.

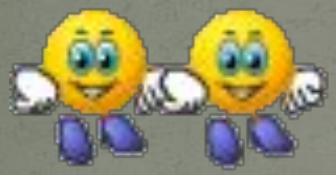

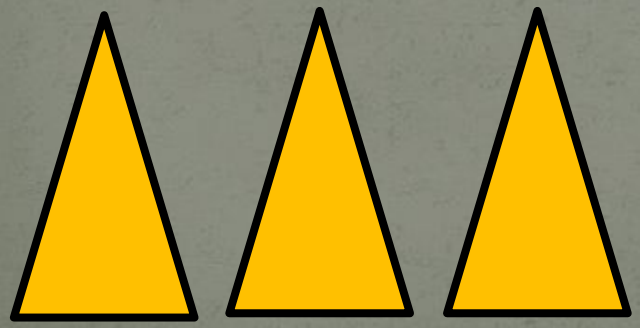

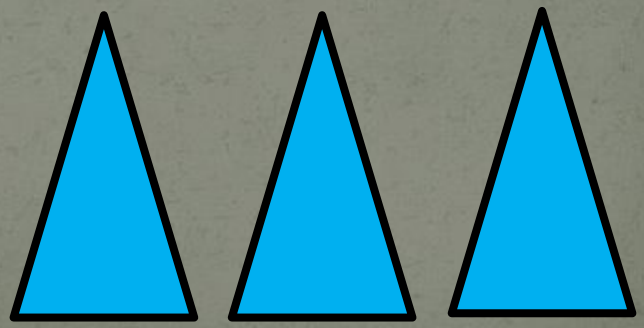

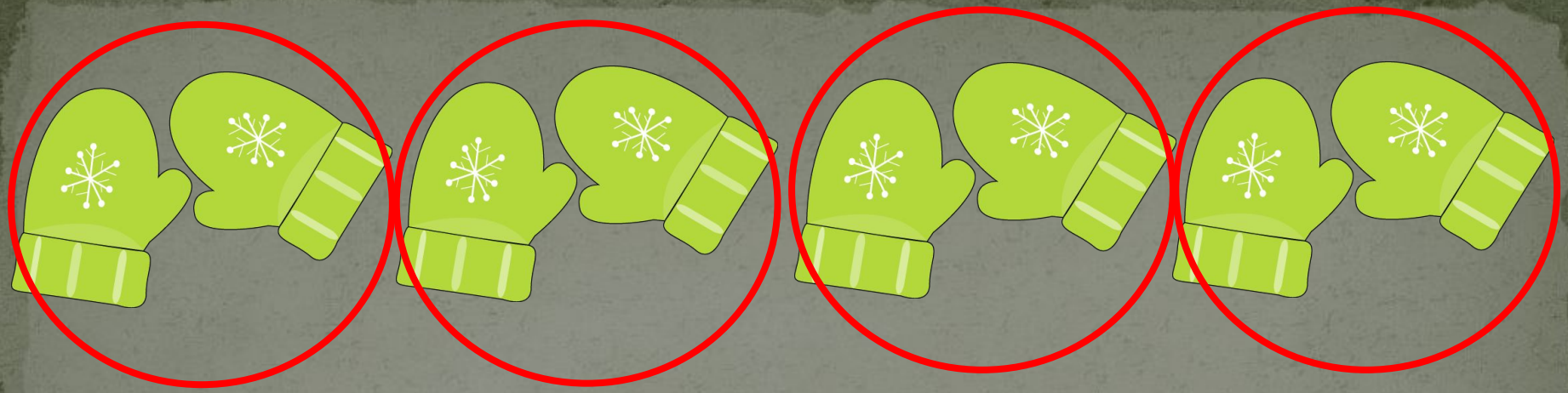

$$2 + 2 + 2 + 2 = 8$$

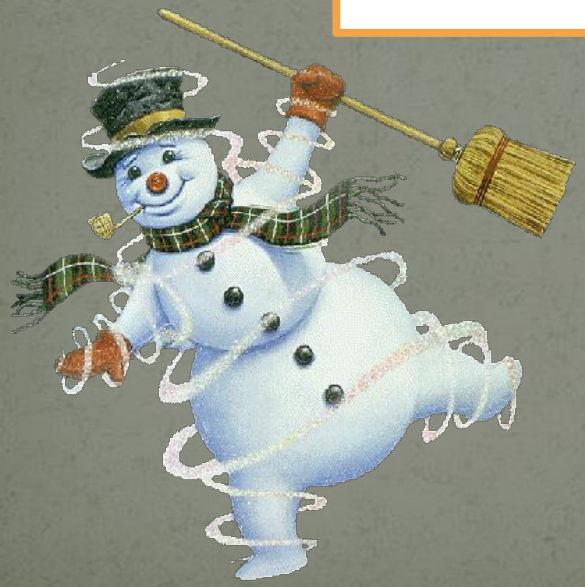

1. Продолжите запись. Запишите следующие три числа.

2, 4, …, …, … .

2.

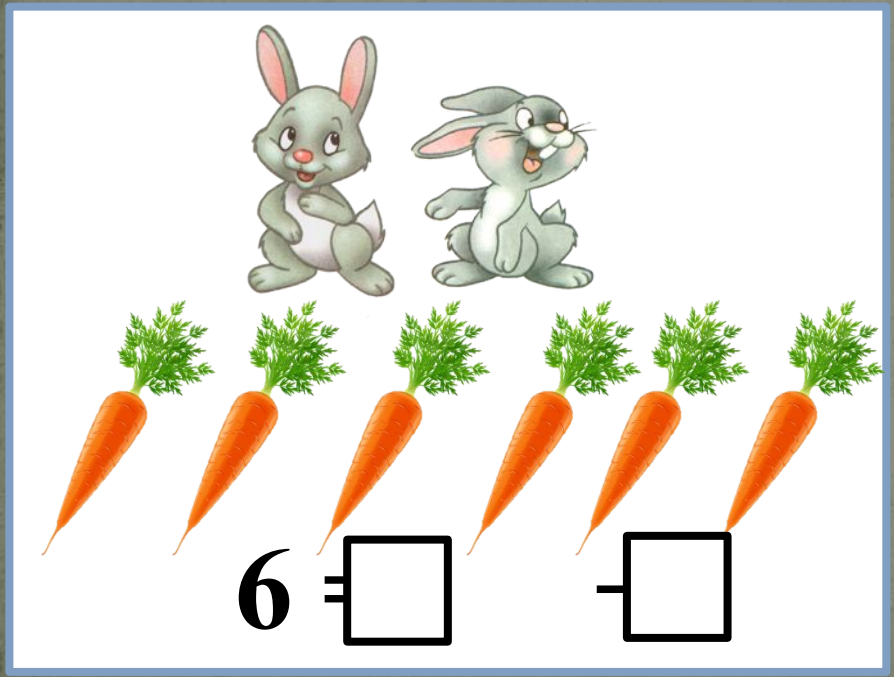

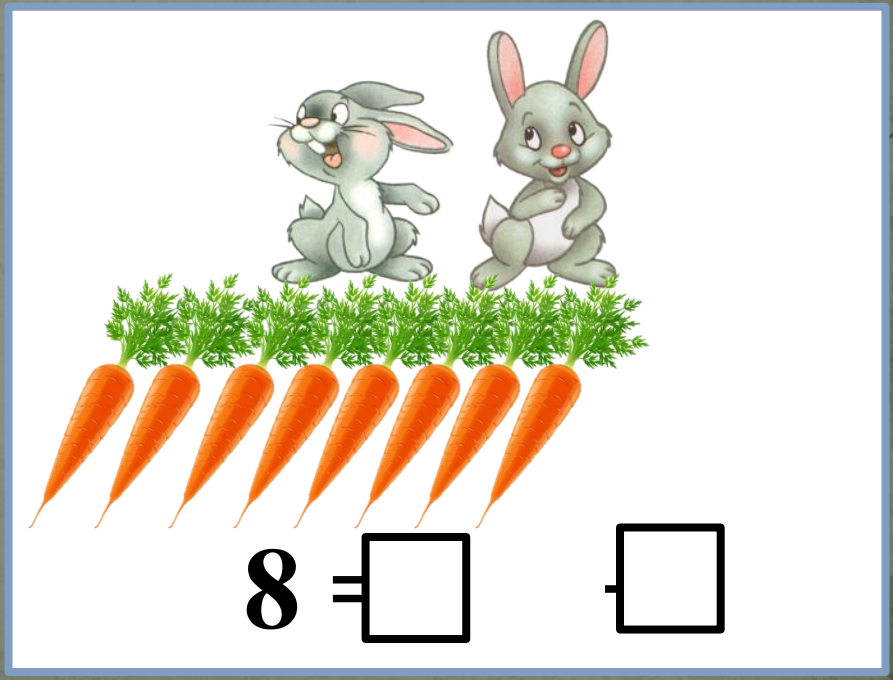

Разделите поровну двум зайцам морковь. Сколько моркови получит каждый зайчик? Запишите ответы в тетрадь.

2, 4, 6, 8, 10.

6 = 3 + 3

8 = 4 + 4