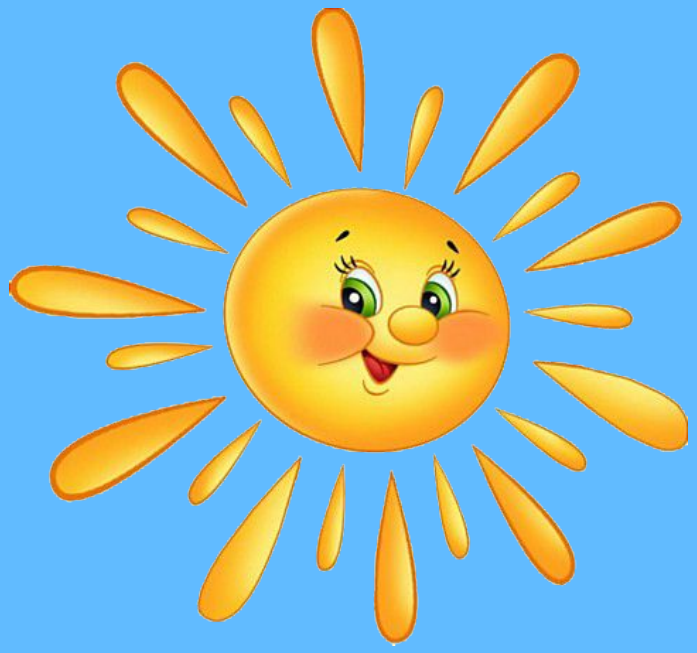

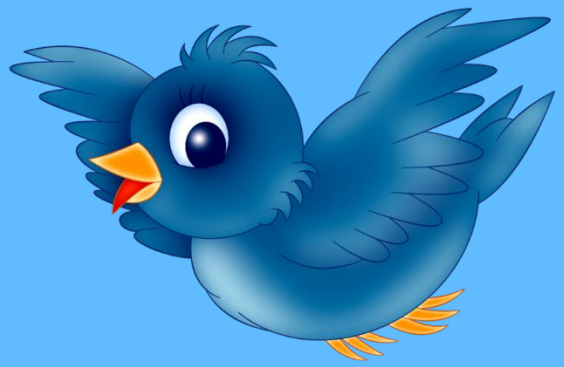

Скоро в школу

Начерти также.

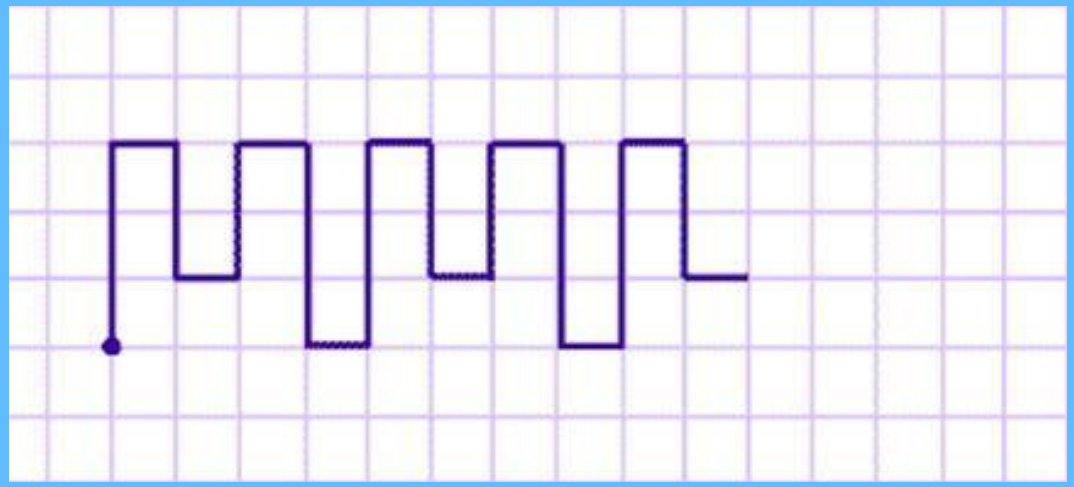

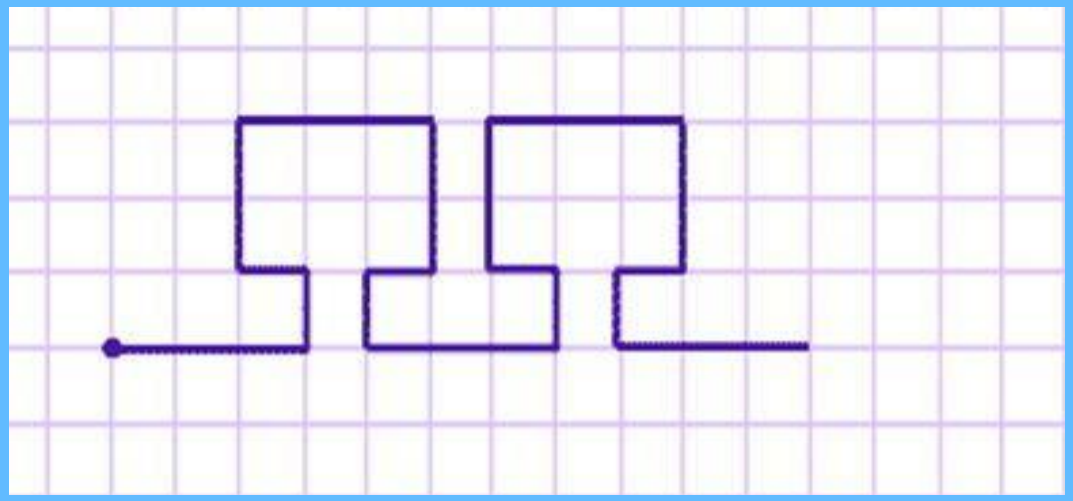

Штриховка .

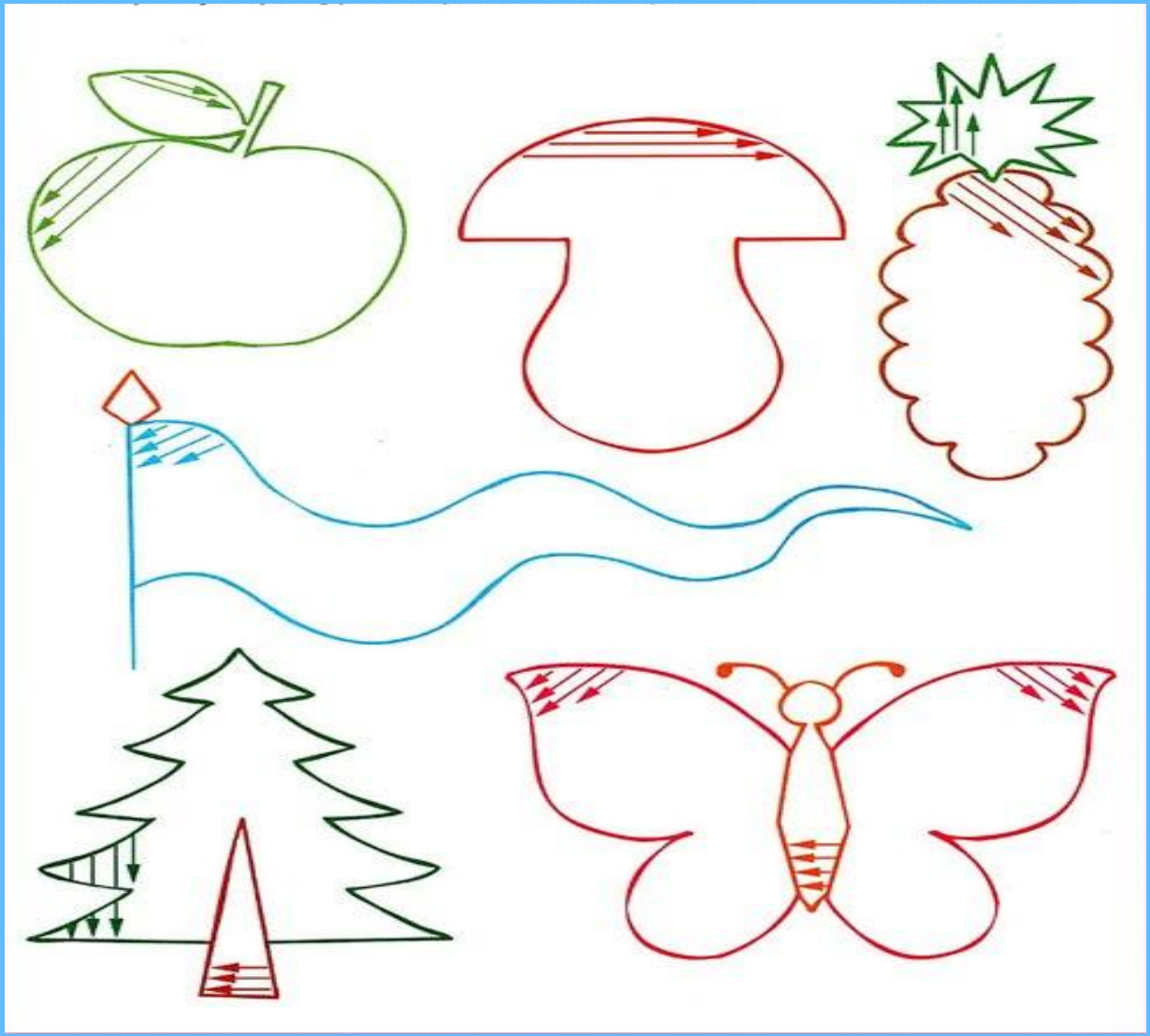

Перед и после.

Выше и ниже.

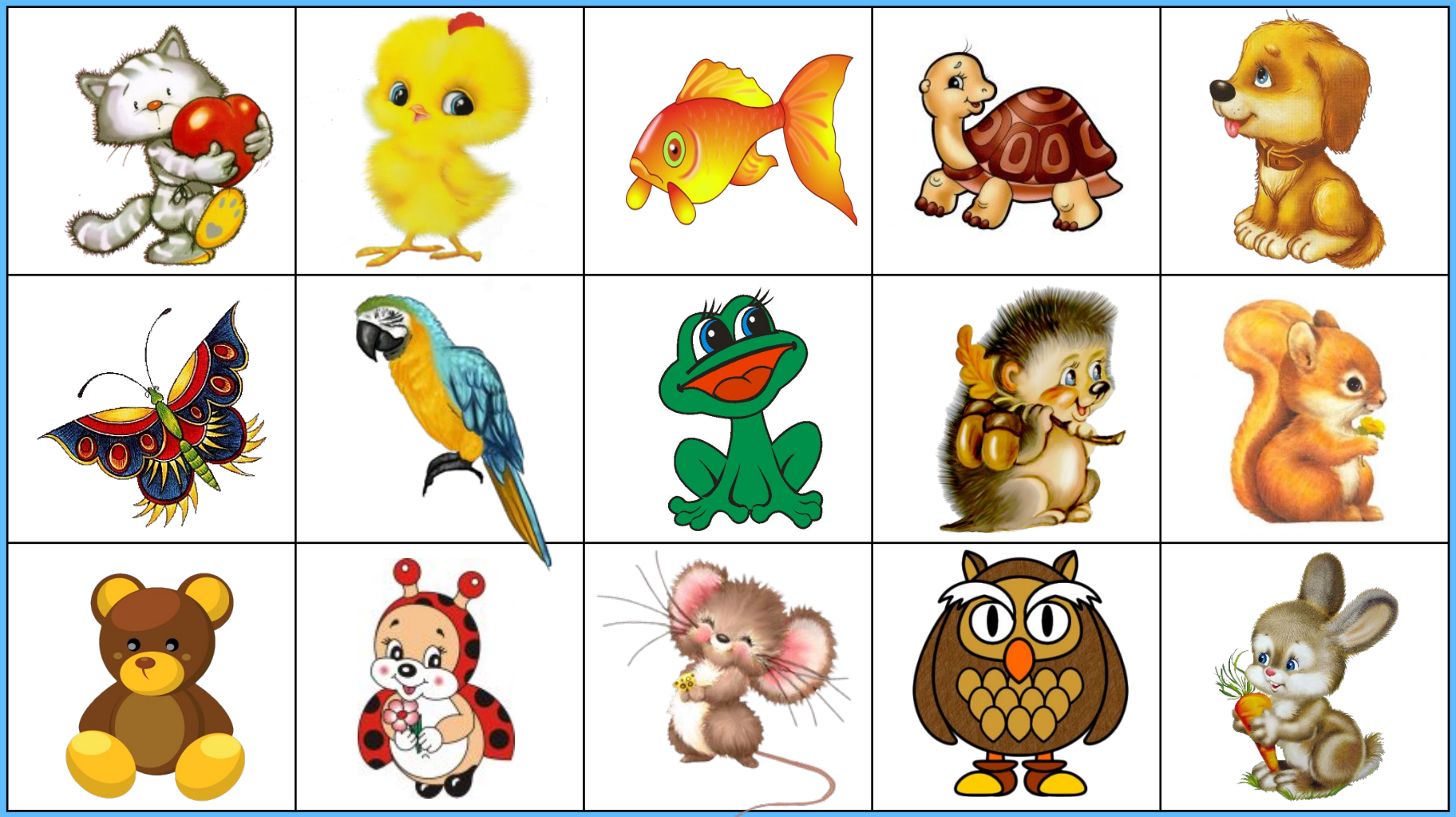

Что лишнее?

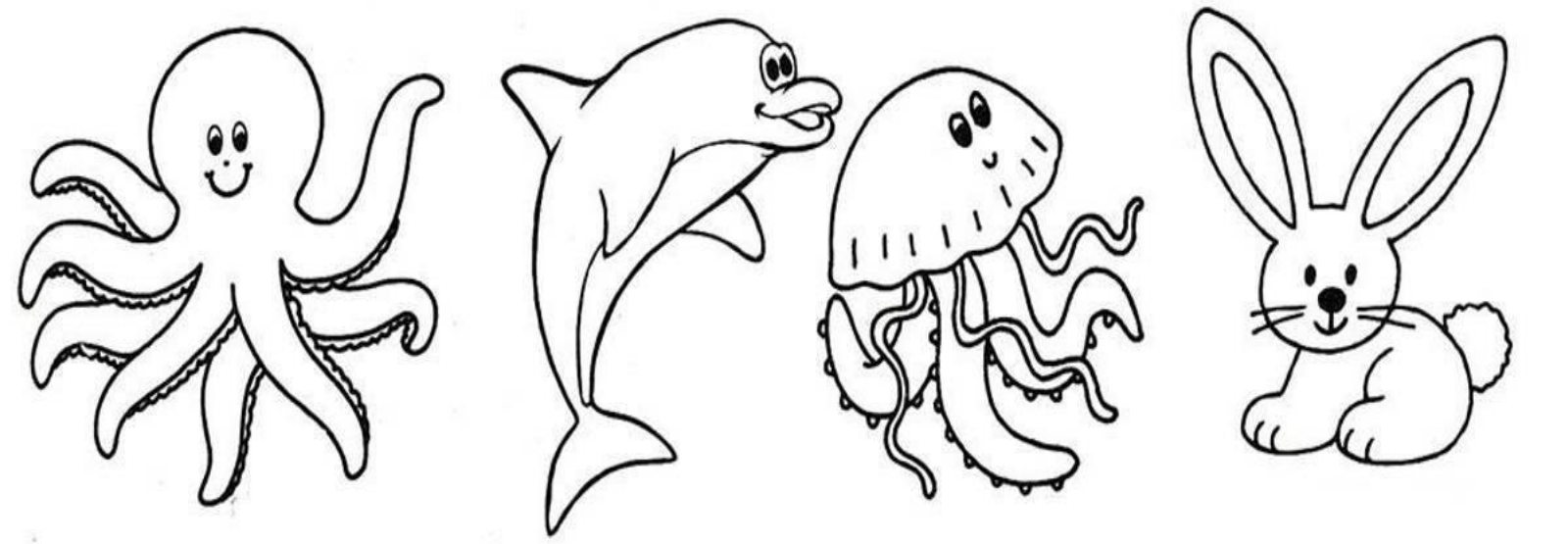

Найдите 10 различий

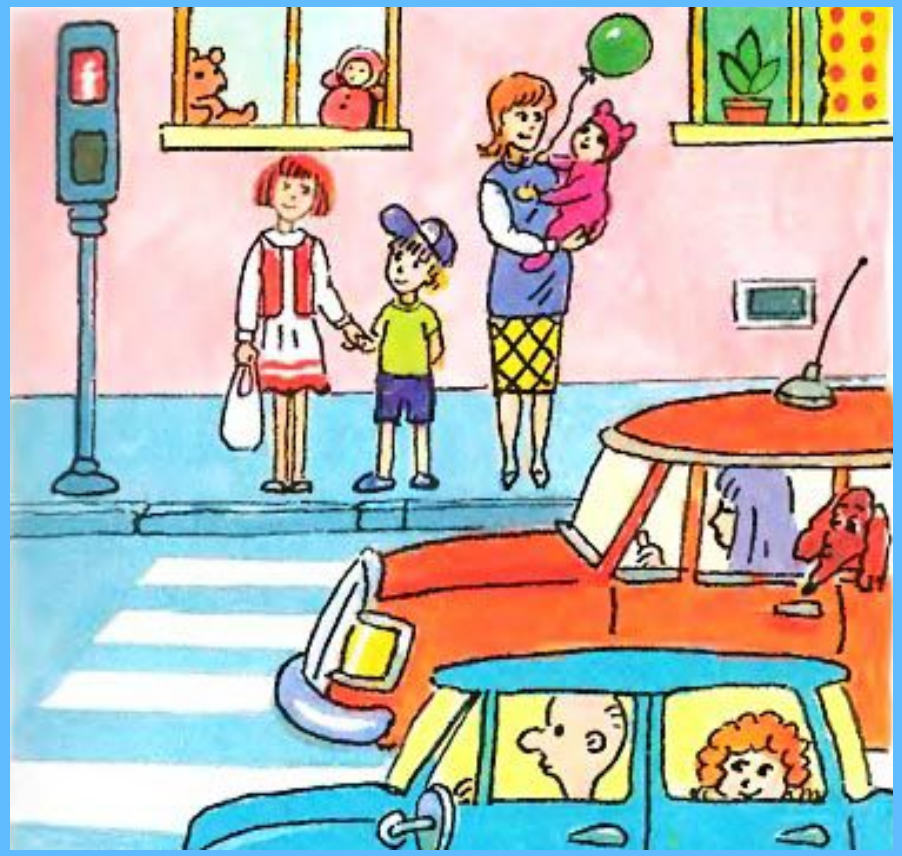

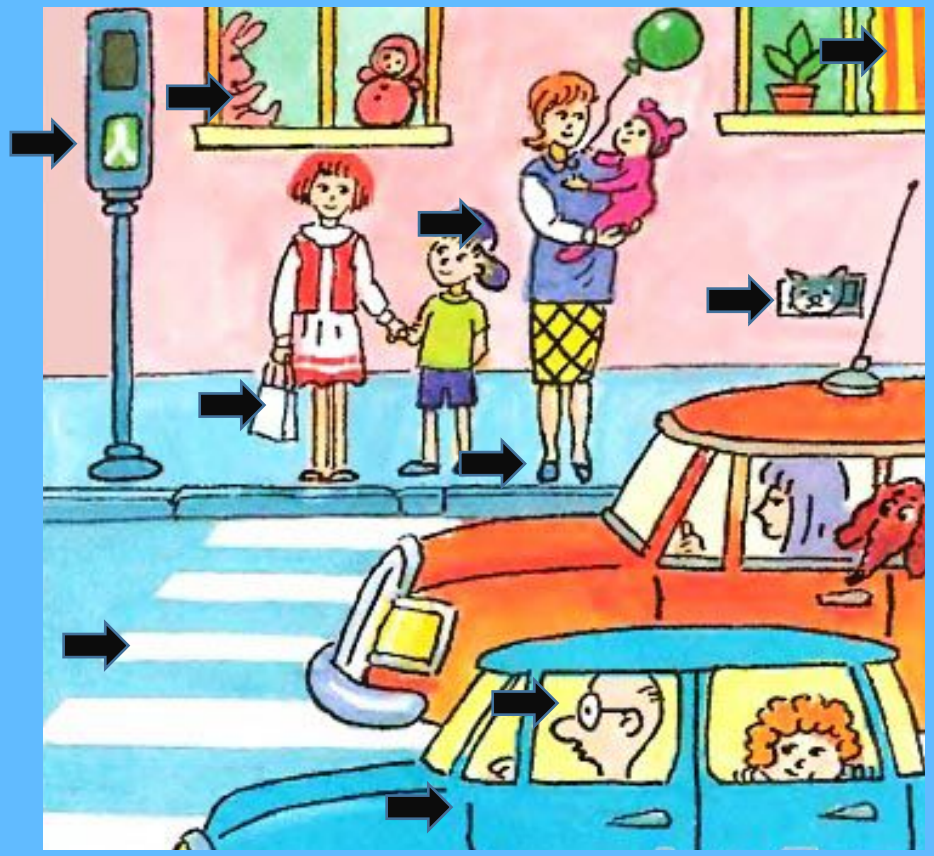

Какие предметы нарисованы? Сколько их? Покажи цифрой.

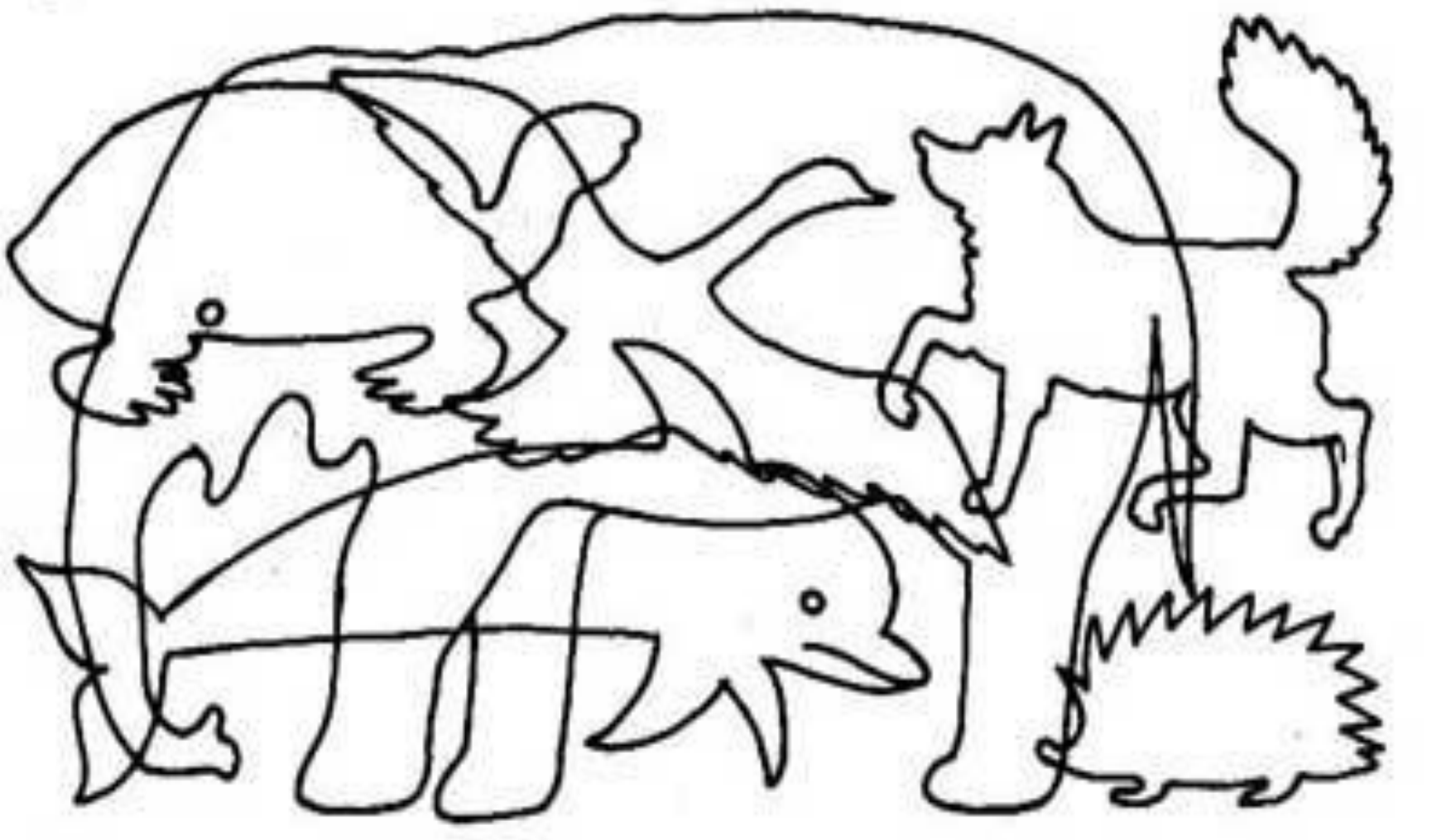

Чего не хватает?

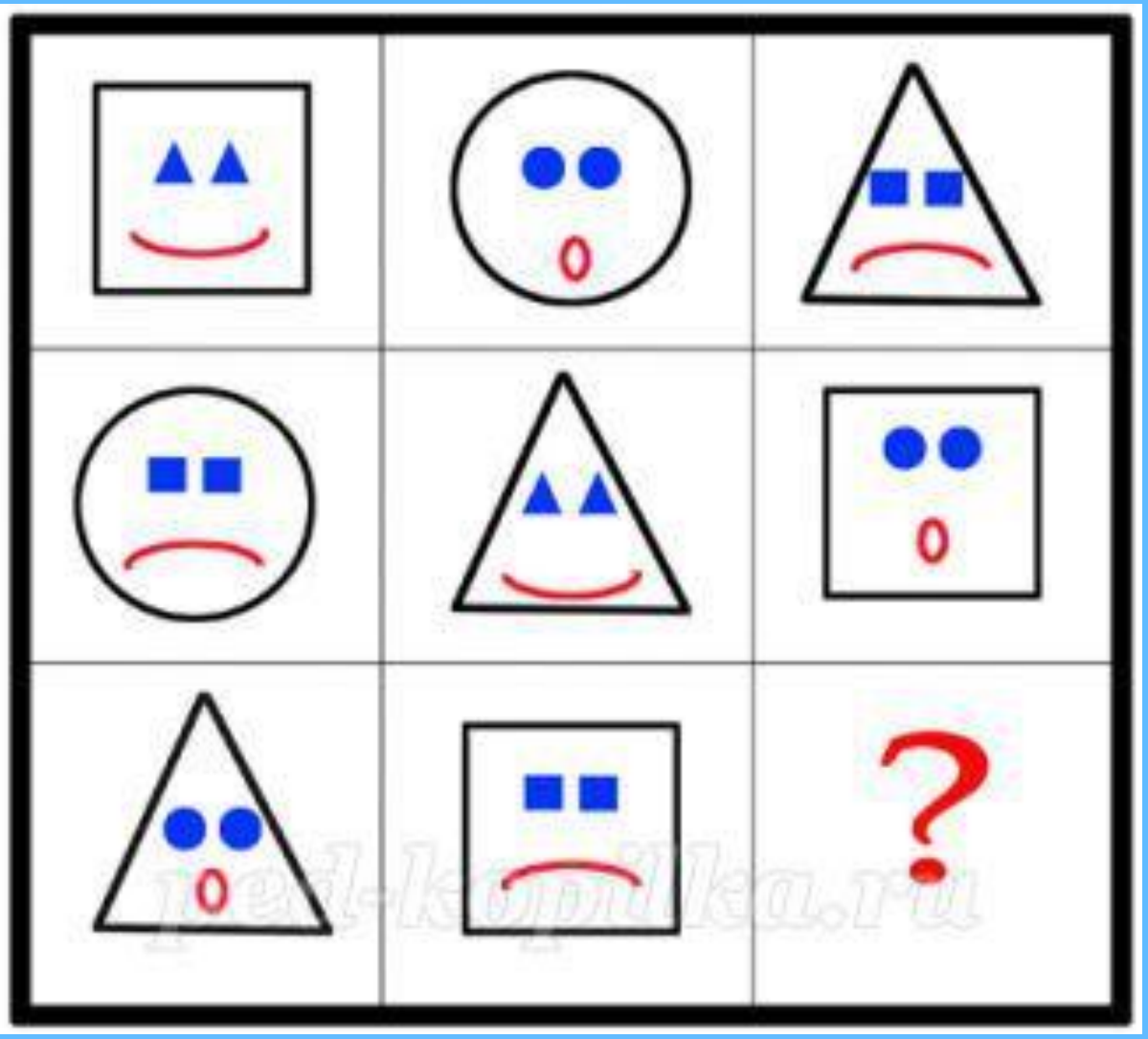

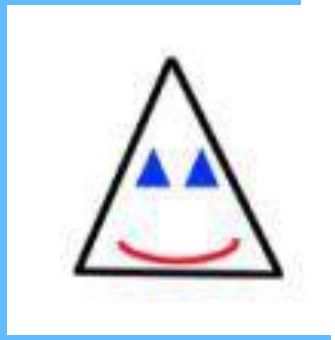

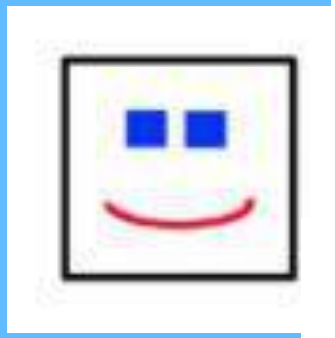

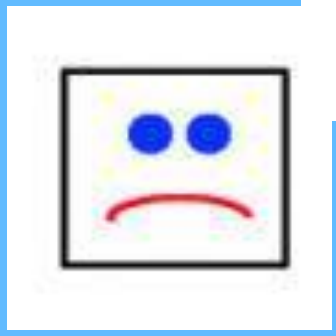

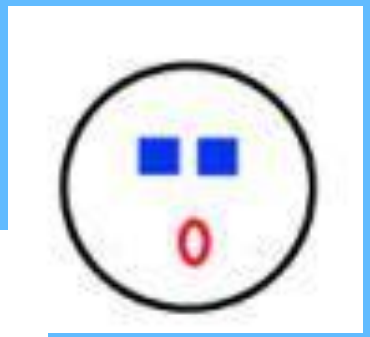

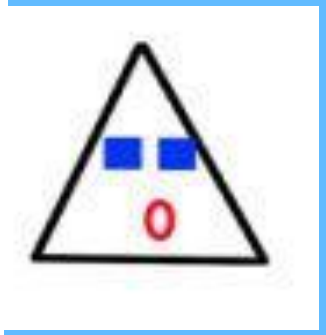

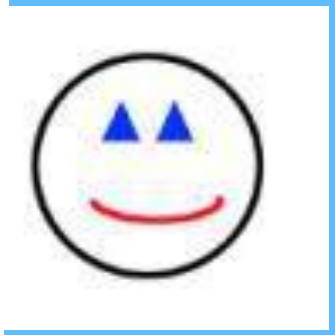

1. **Ты да я да мы с тобой. Сколько нас всего? (*Двое.*)**
2. **Как с помощью только одной палочки образовать на столе треугольник? (*Положить ее на угол стола.*)**
3. **Сколько концов у палки? У двух палок? У двух с половиной? (*6.*)**
4. **На столе лежат в ряд 3 палочки. Как сделать среднюю крайней, не трогая, ее? (*Переложить крайнюю.*)**
5. **Как с помощью 2 палочек образовать на столе квадрат? (*Положить их в угол стола.*)**
6. **Тройка лошадей пробежала 5 км. По сколько километров пробежала каждая лошадь? (*По 5 км.*)**
7. **Если курица стоит на одной ноге, то она весит 2 кг. Сколько будет весить курица, если будет, стоять на 2 ногах? (*2 кг.*)**
8. **У трех братьев по одной сестре. Сколько всего детей в семье? (*Четверо.*)**
9. **Надо разделить 5 яблок между 5 девочками так, чтобы одно яблоко осталось в корзине. (*Одна должна взять яблоко вместе с корзиной.*)**
10. **Росло 4 березы. На каждой березе по 4 большие ветки. На каждой большой ветке по 4 маленькие. На каждой маленькой ветке - по 4 яблока. Сколько всего яблок? (*Ни одного. На березах яблоки не растут.*)**
11. **Может ли дождь идти 2 дня подряд? (*Не может. Ночь разделяет дни.*)**
12. **На столе лежало 4 яблока, одно из них разрезали пополам. Сколько яблок на столе? (*4.*)**
13. **Одного человека спросили, сколько у него детей. Ответ был такой; "У меня 6 сыновей, а у каждого есть родная сестра". (*7.*)**
14. **У какой фигуры нет ни начала, ни конца? (*У кольца.*)**