График движения

ХОЧУ ВСЁ ЗНАТЬ!

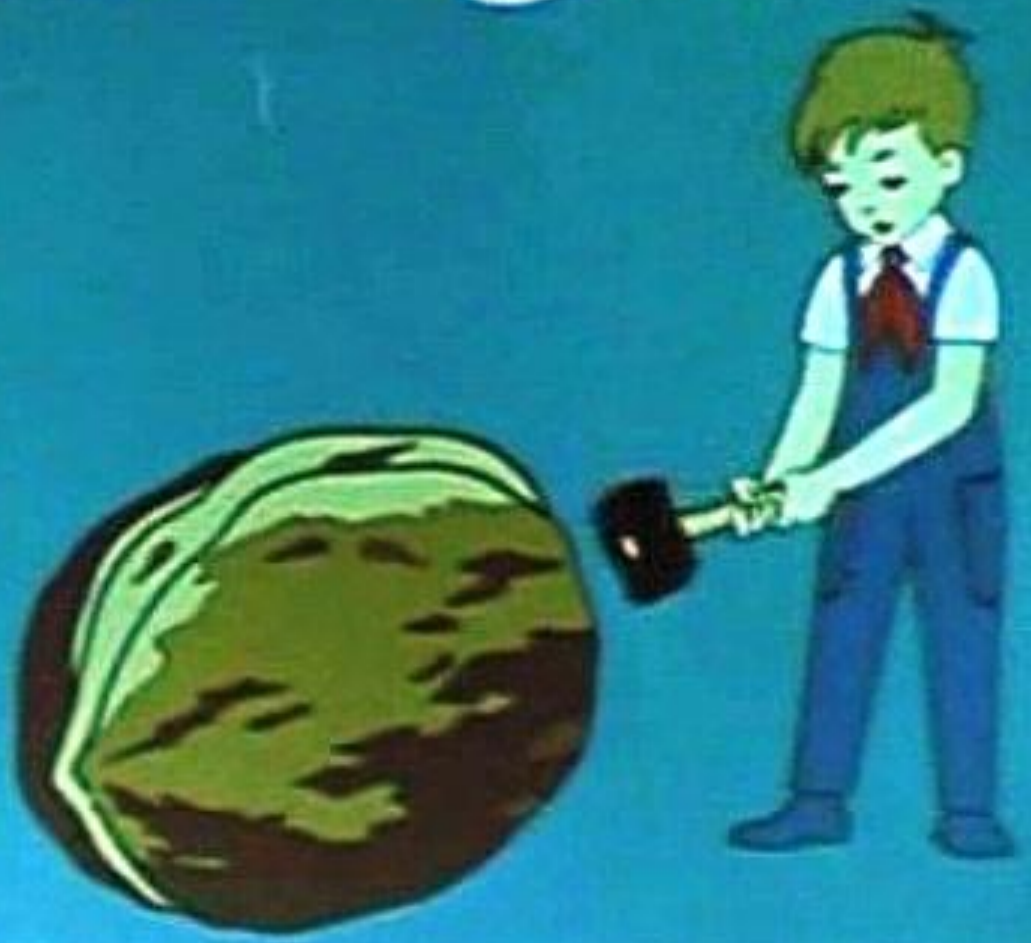

Расположи ответы в порядке убывания

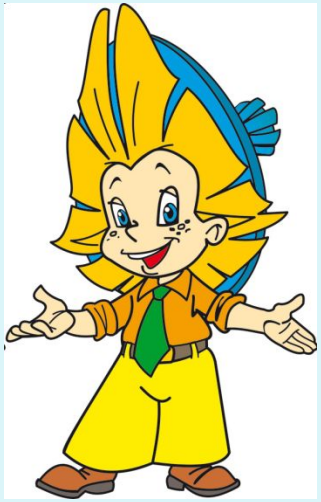

42: 3 х 5 О

72: 6 х 2 И

14х 6 : 7 Н

18х 3 :27 Т

48: 3 х 4 Р

15 х 6: 18 А

68: 4 х 3 Д

76: 19 х 18 К

96: 24 : 4 А

80: 16 х 13 О

72	70	65	64	51	24	12	5	2	1
К	О	О	Р	Д	И	Н	А	Т	А

Укажите координаты вершин многоугольника

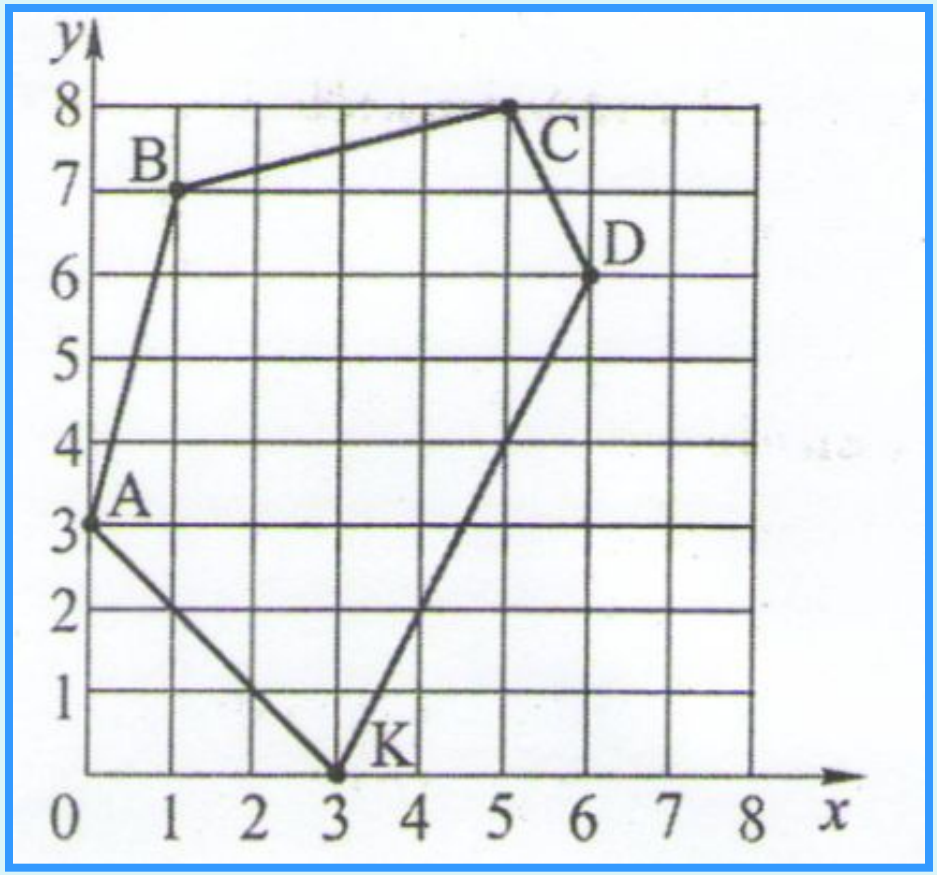

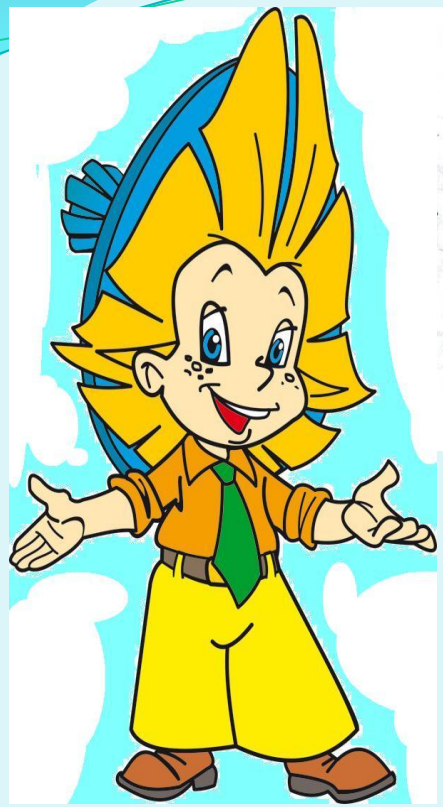

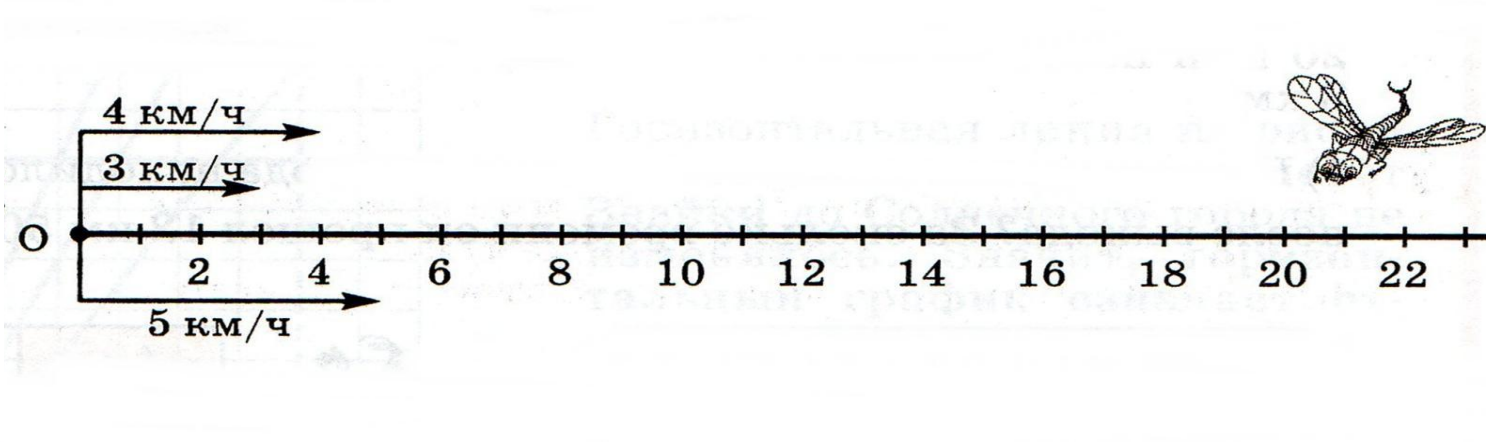

A (0;3)

B (1;7)

C (5;8)

D (6;6)

K (3;0)

4 км/ч
3 км/ч
5 км/ч
O
2
4
6
8
10
12
14
16
18
20
22

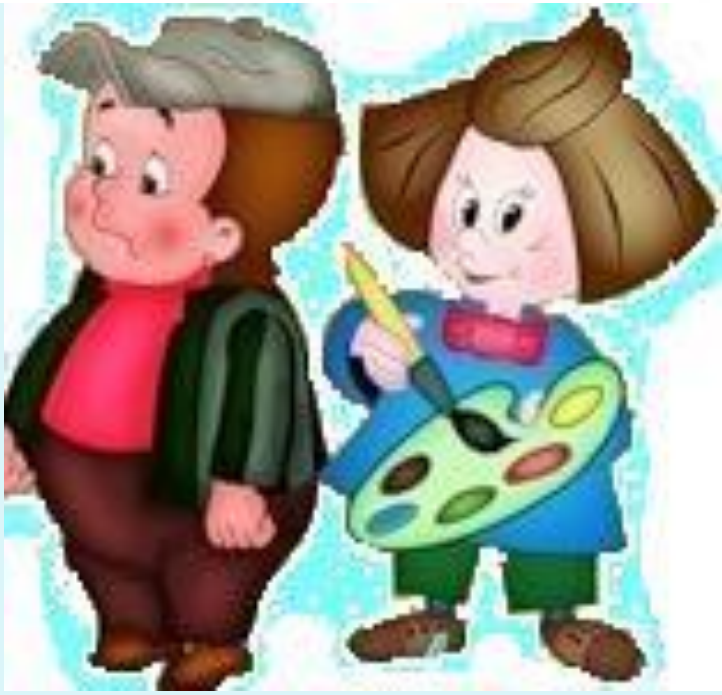

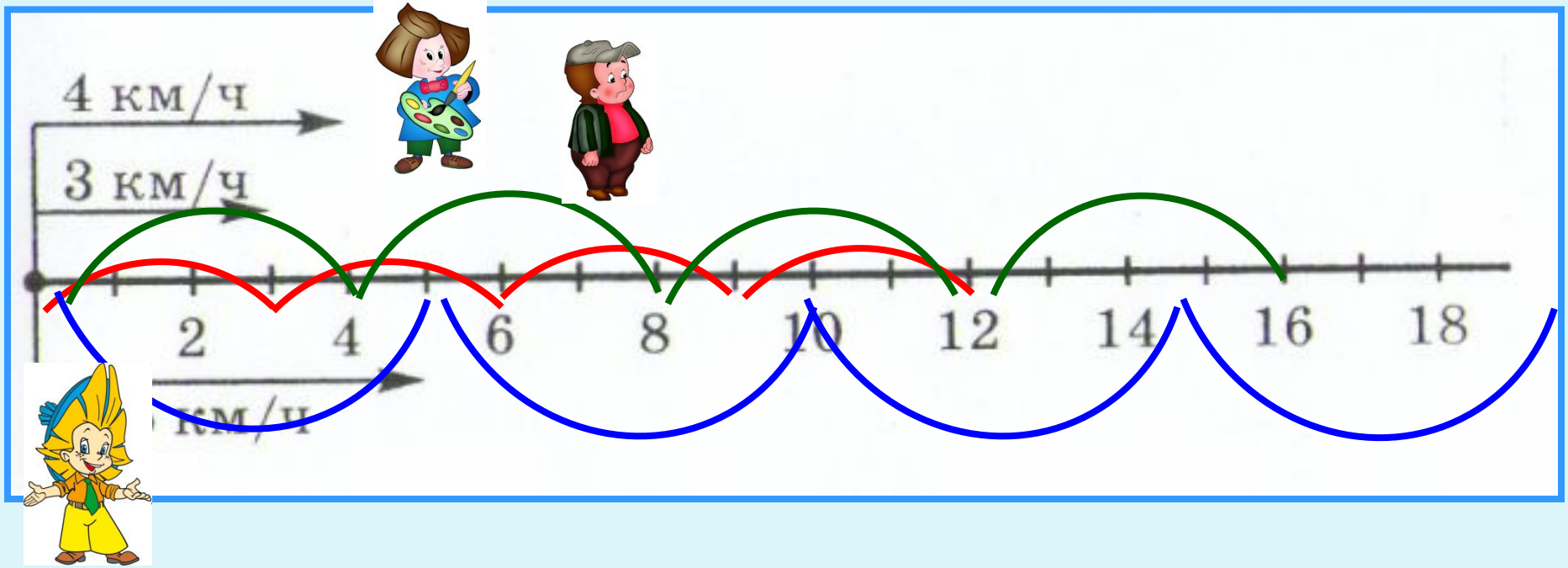
4 км/ч
3 км/ч
2
4
6
8
10
12
14
16
18

График движения Тюбика.

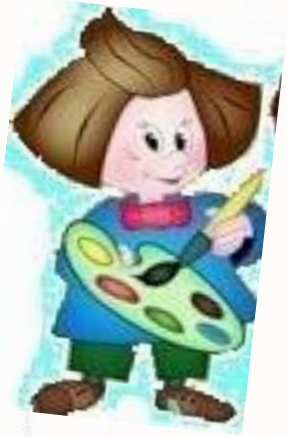

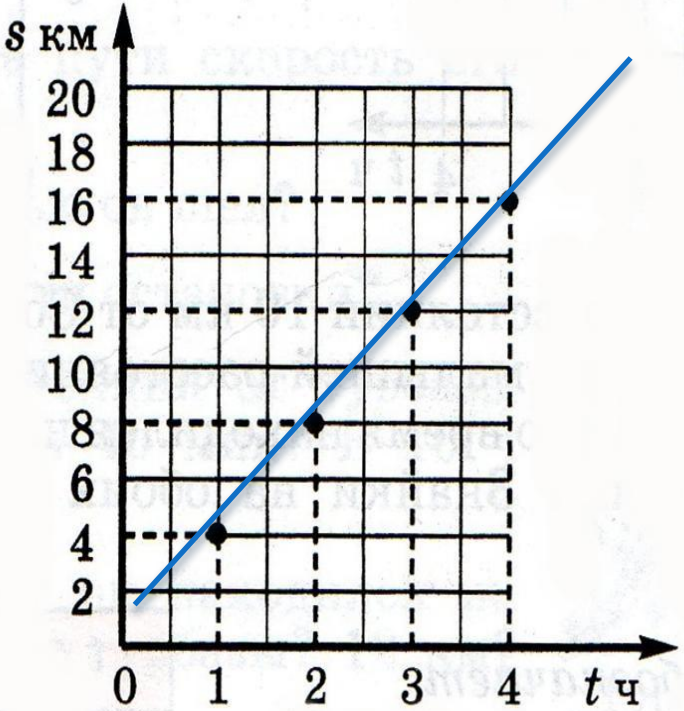

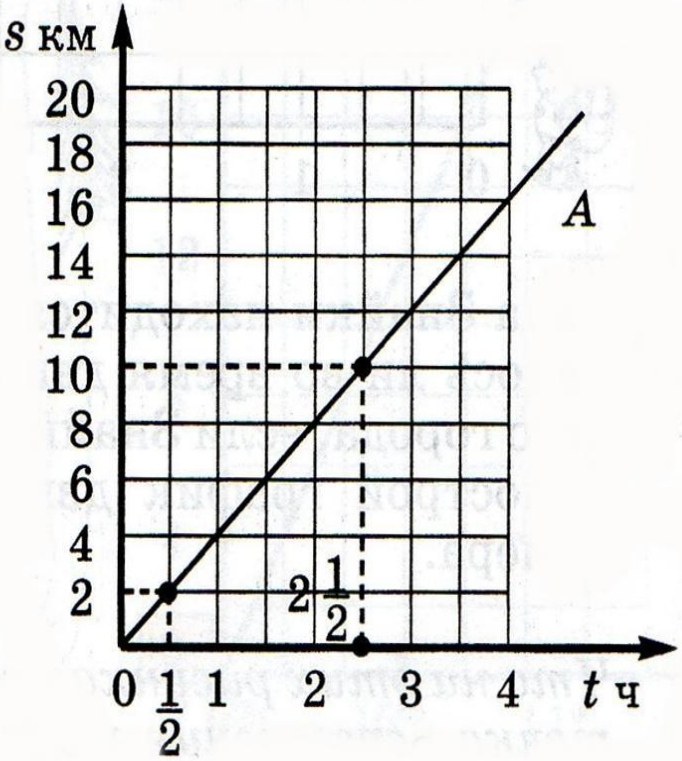

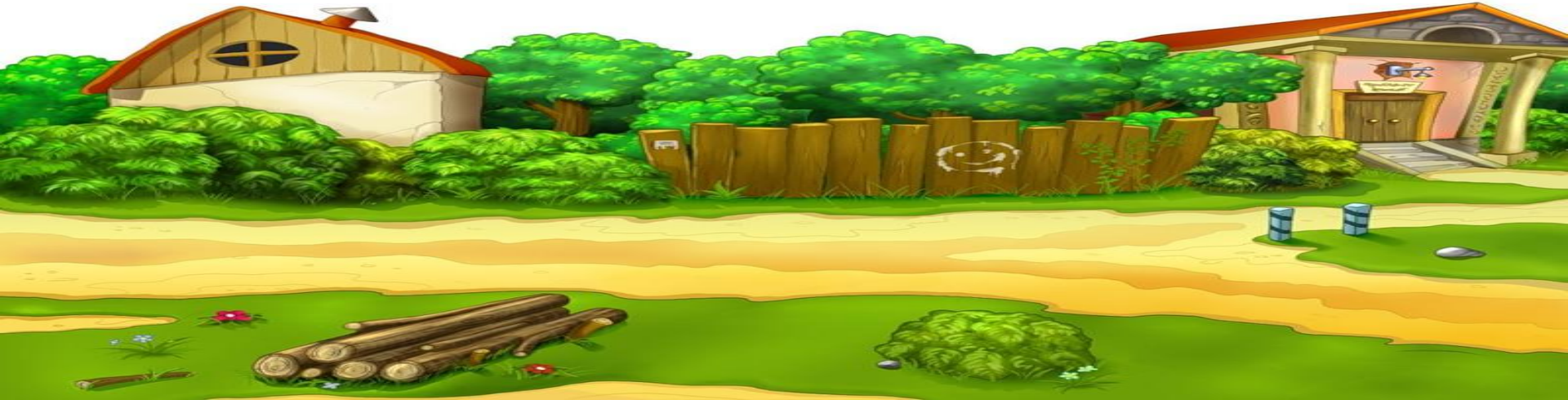

ФИЗМИНУТКА

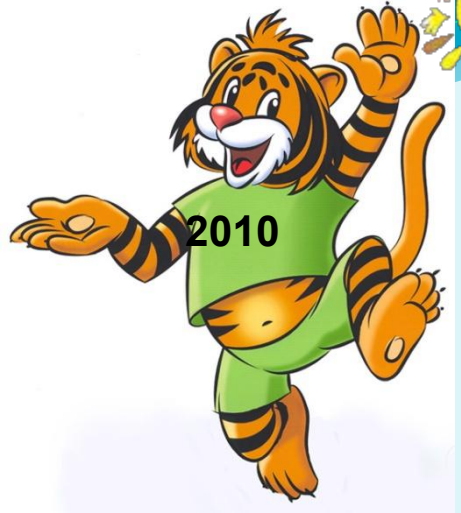
2010

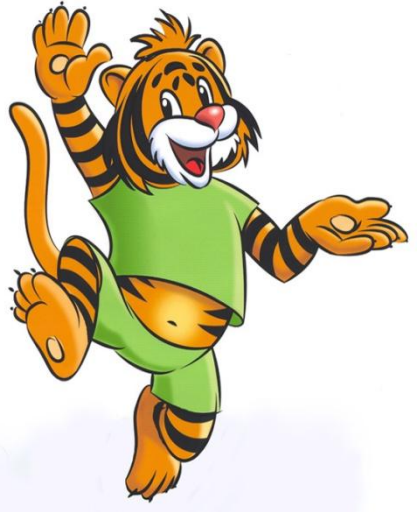

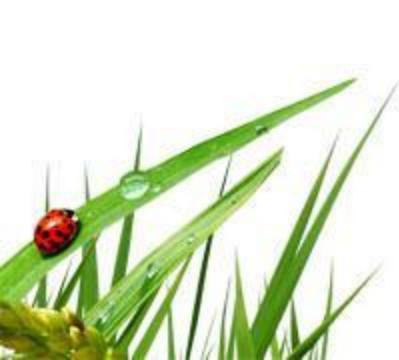

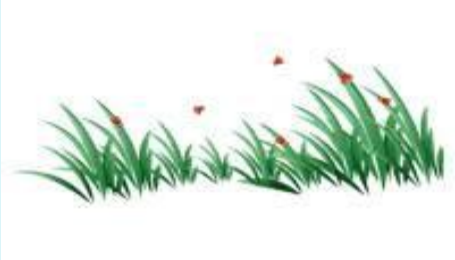

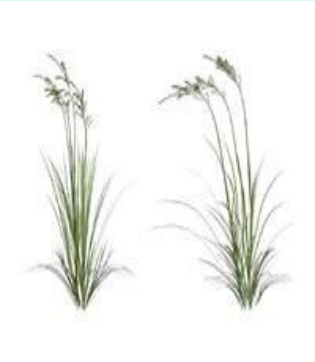

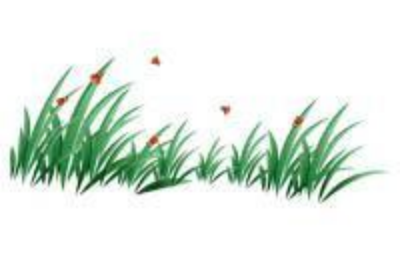

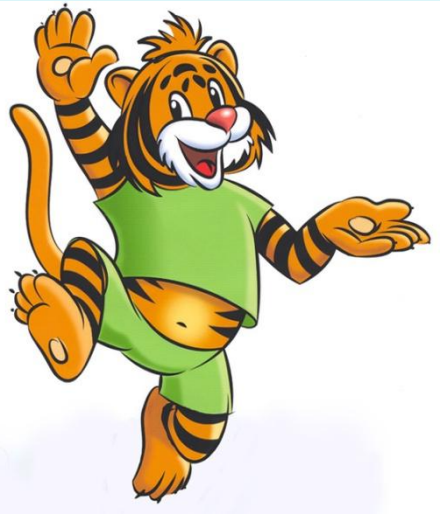

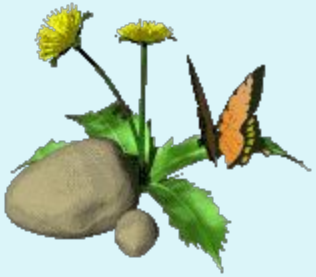

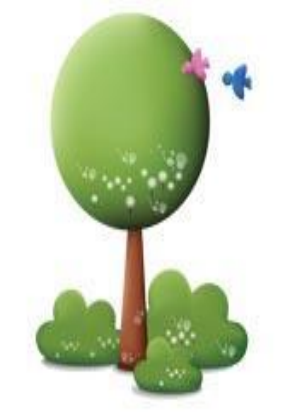

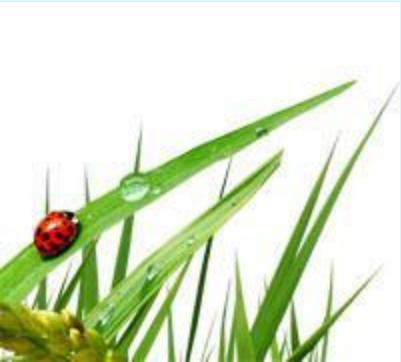

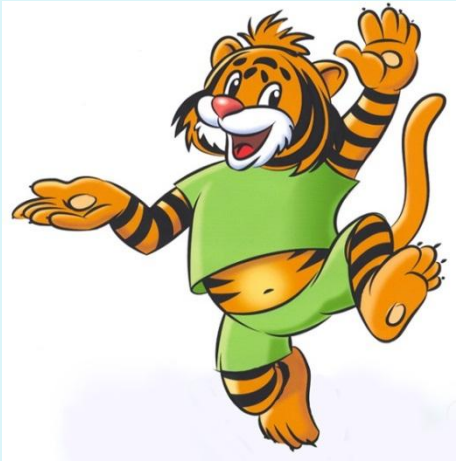

Подведем итог:

-Исследовать одновременное движение нескольких объектов удобнее с помощью …

-Чем больше скорость движения…

-Чем меньше скорость движения…

-Горизонтальный график означает…

Домашнее задание

1. № 7
2. № 8 (а,б)