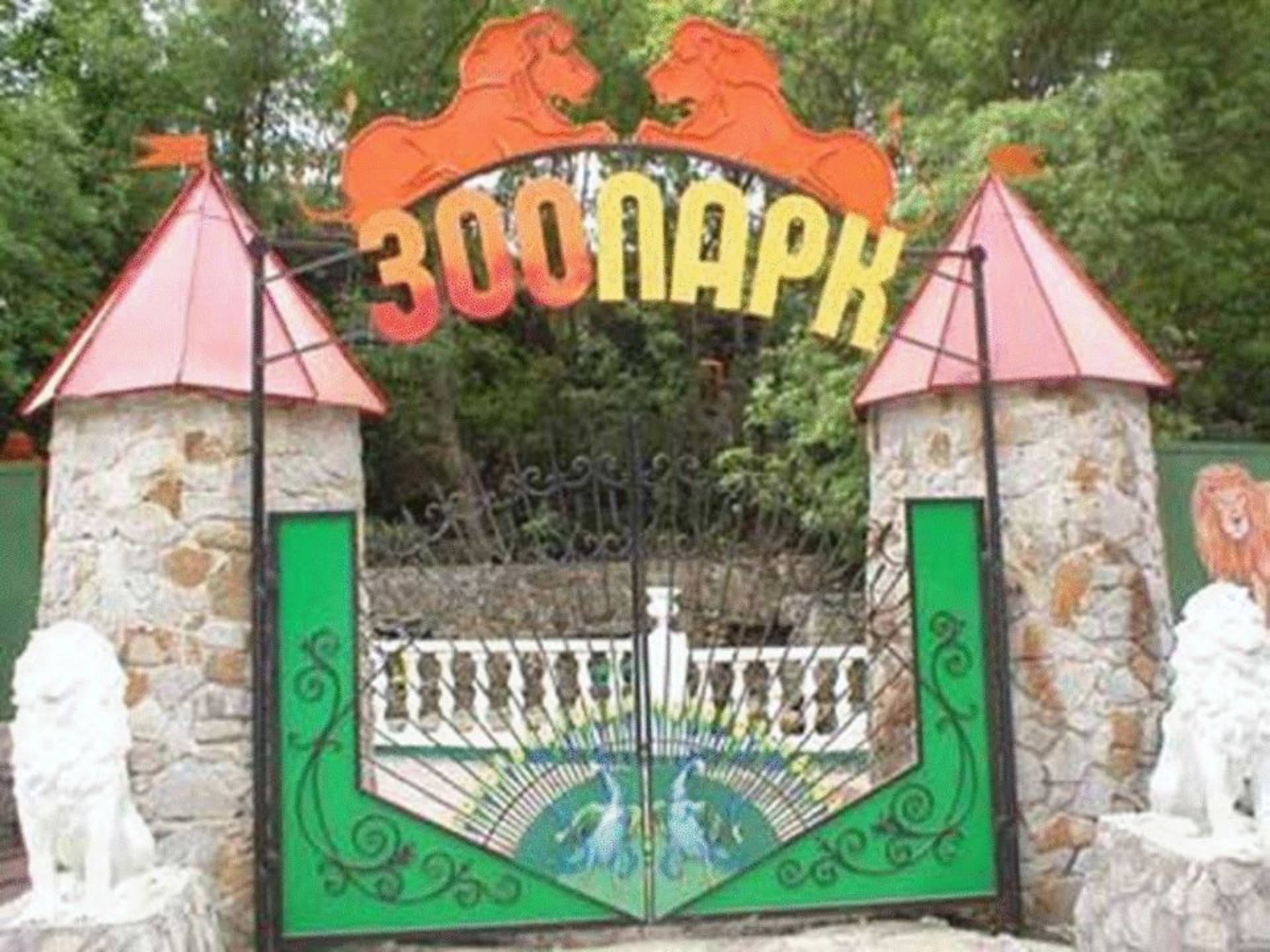
ЗООПАРК

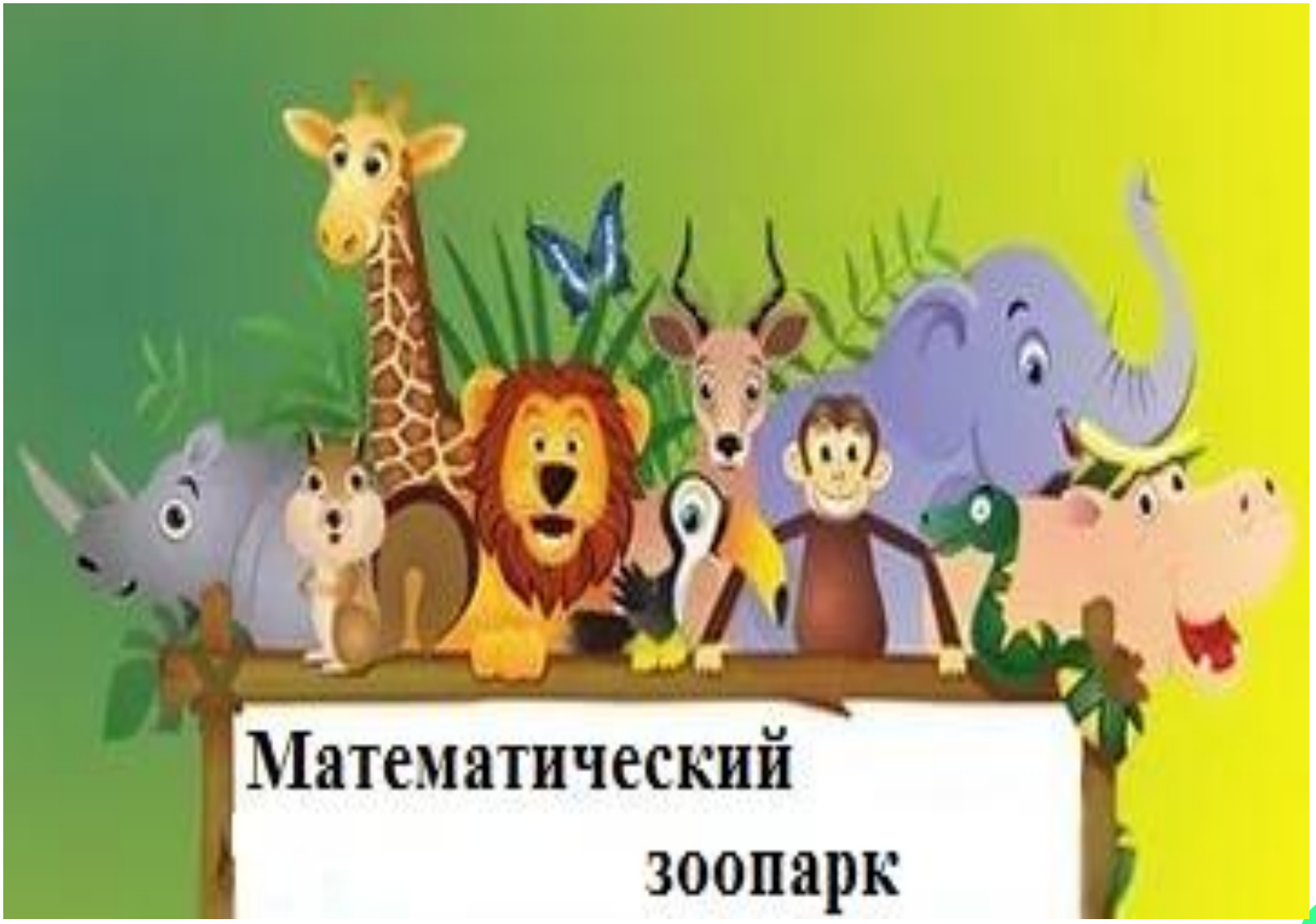
Математический
зоопарк

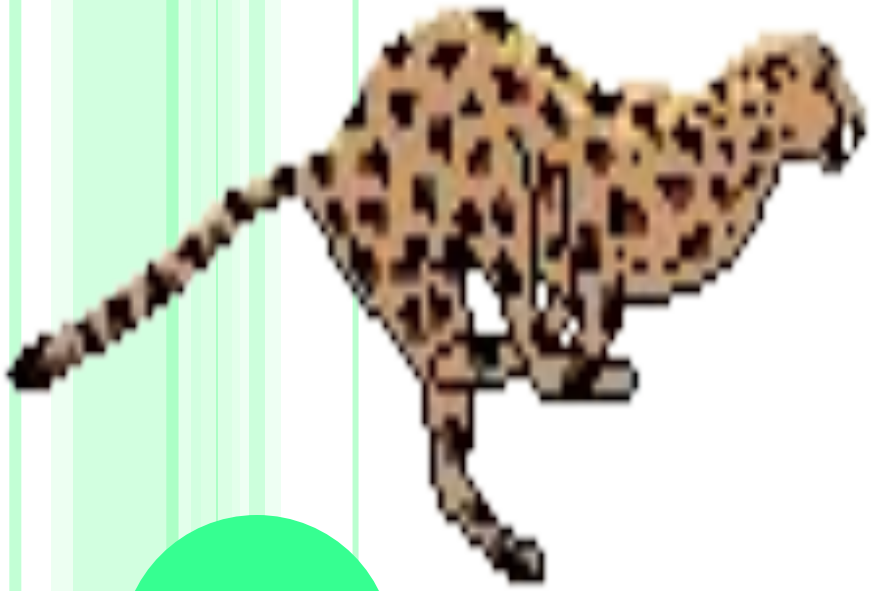

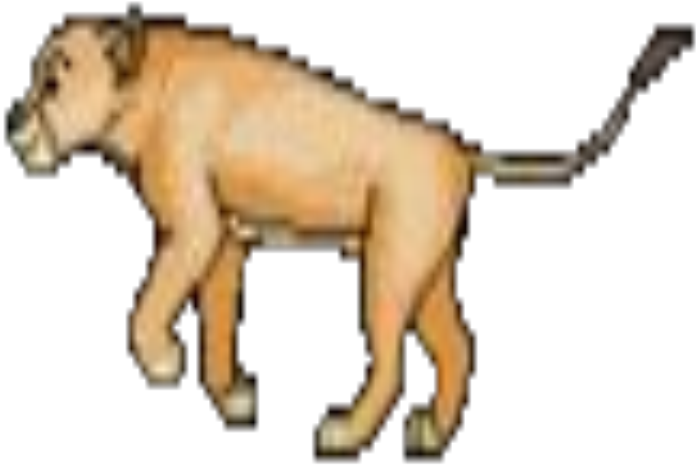

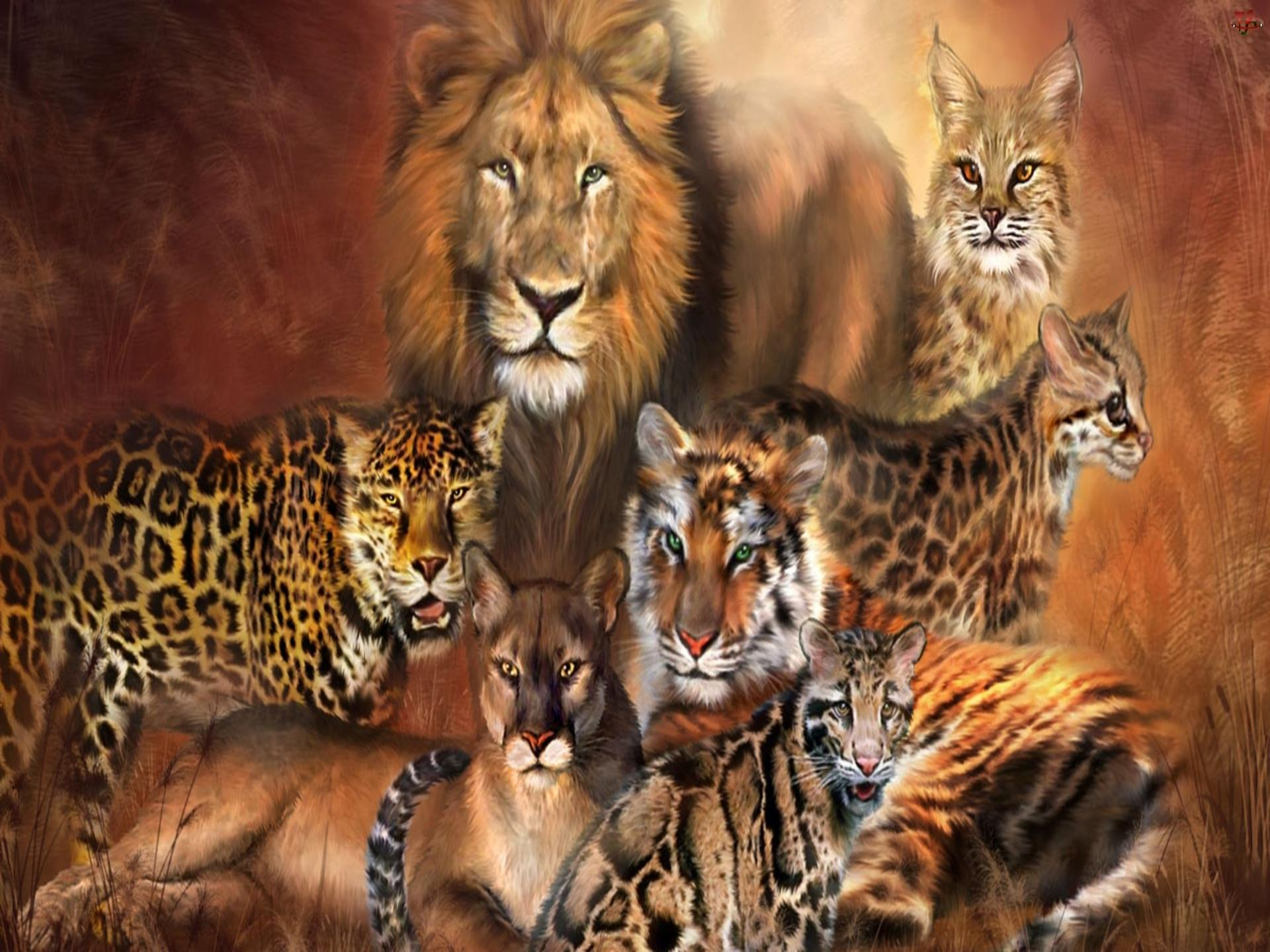

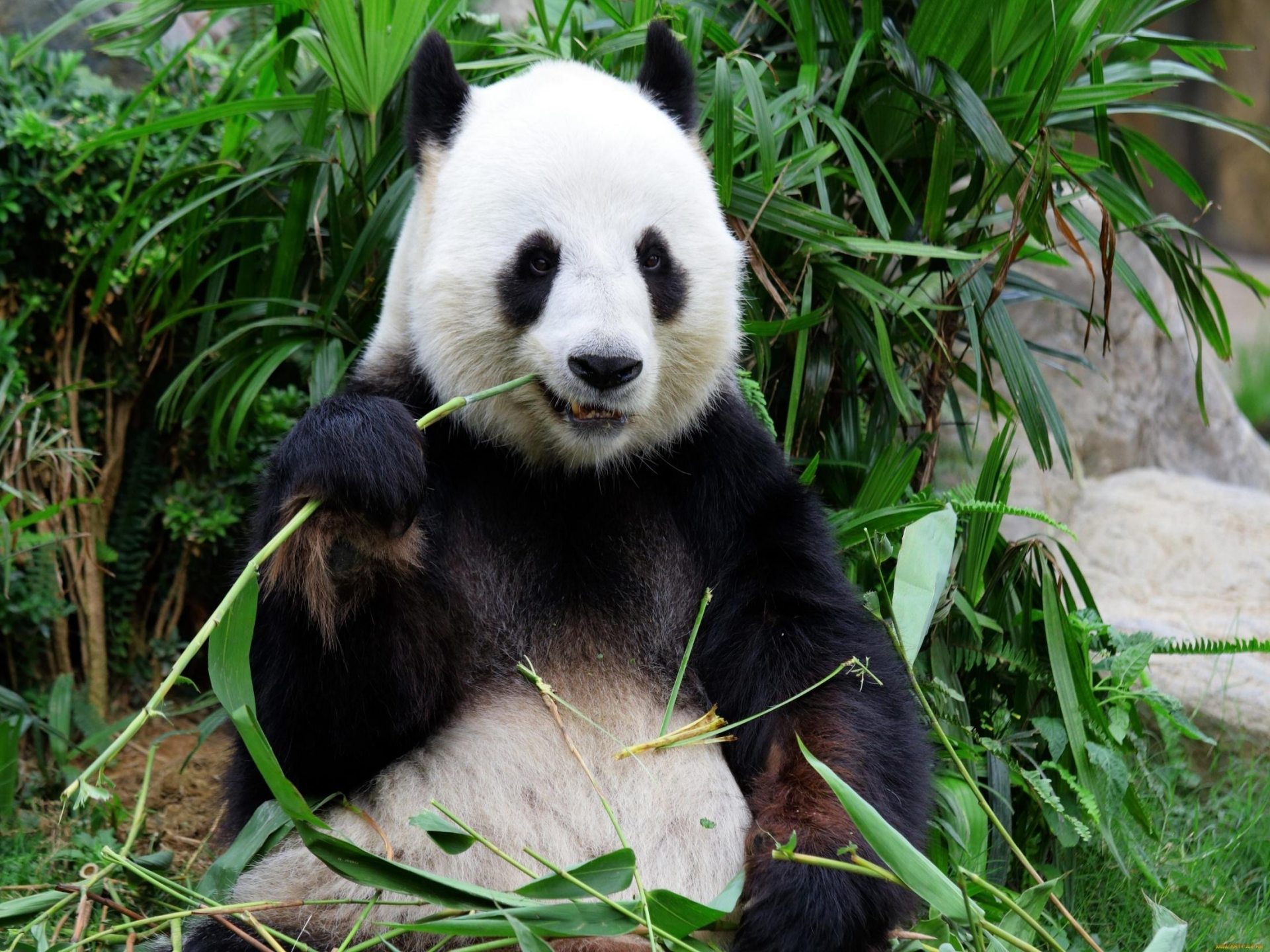

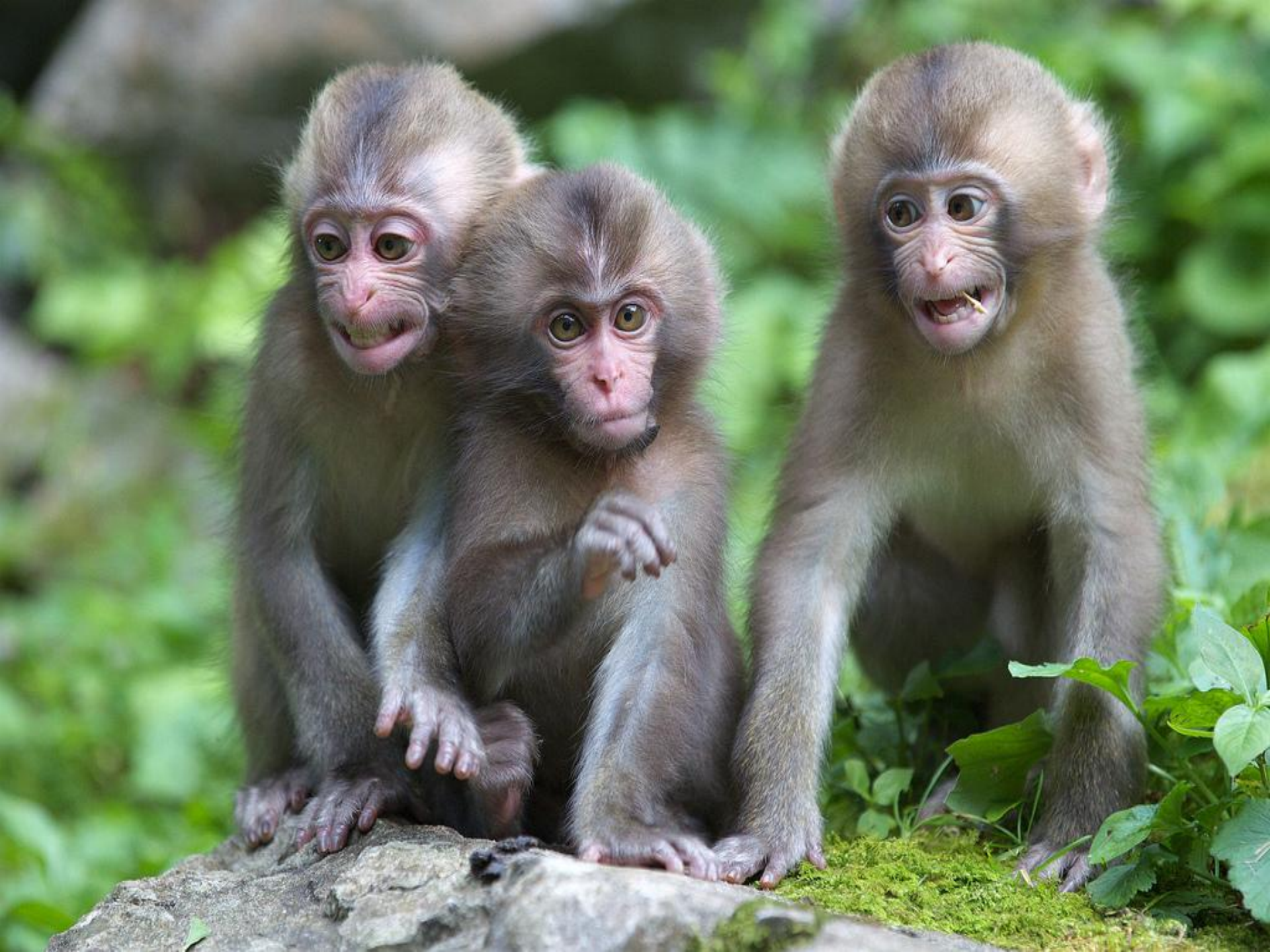

100км/ч 4ч 80 км/ч

? км

6300 : X=10*10

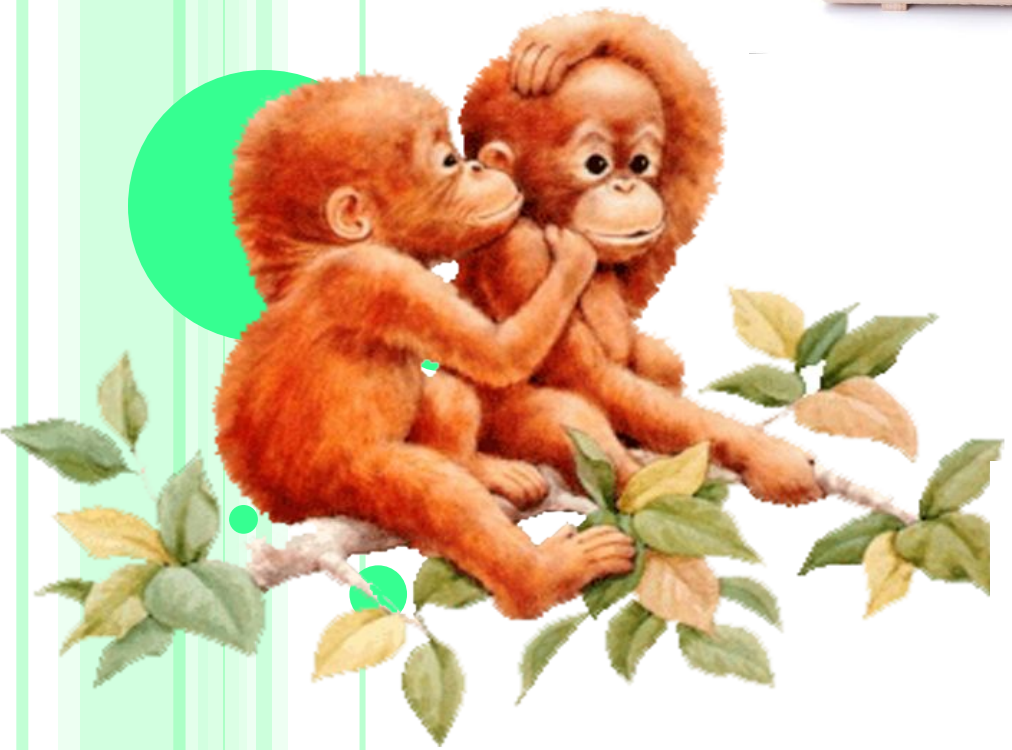

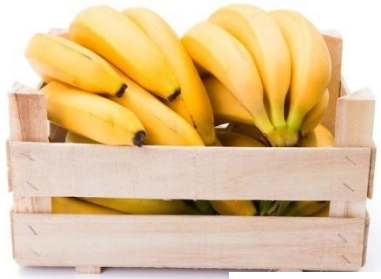

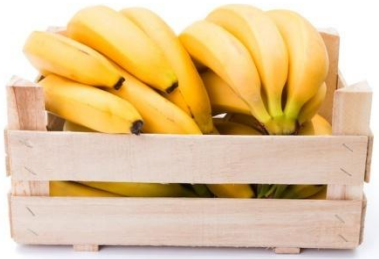

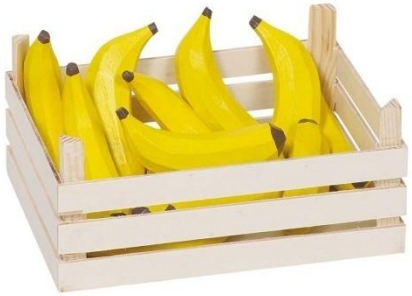

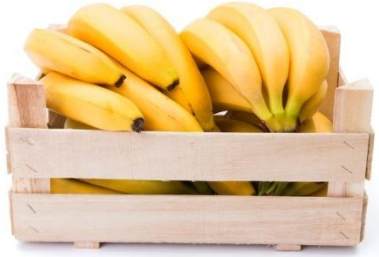

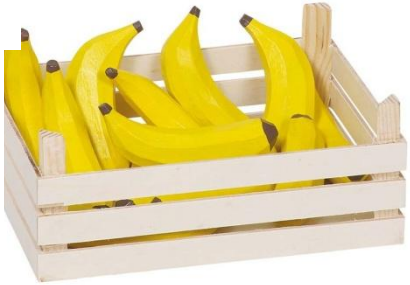

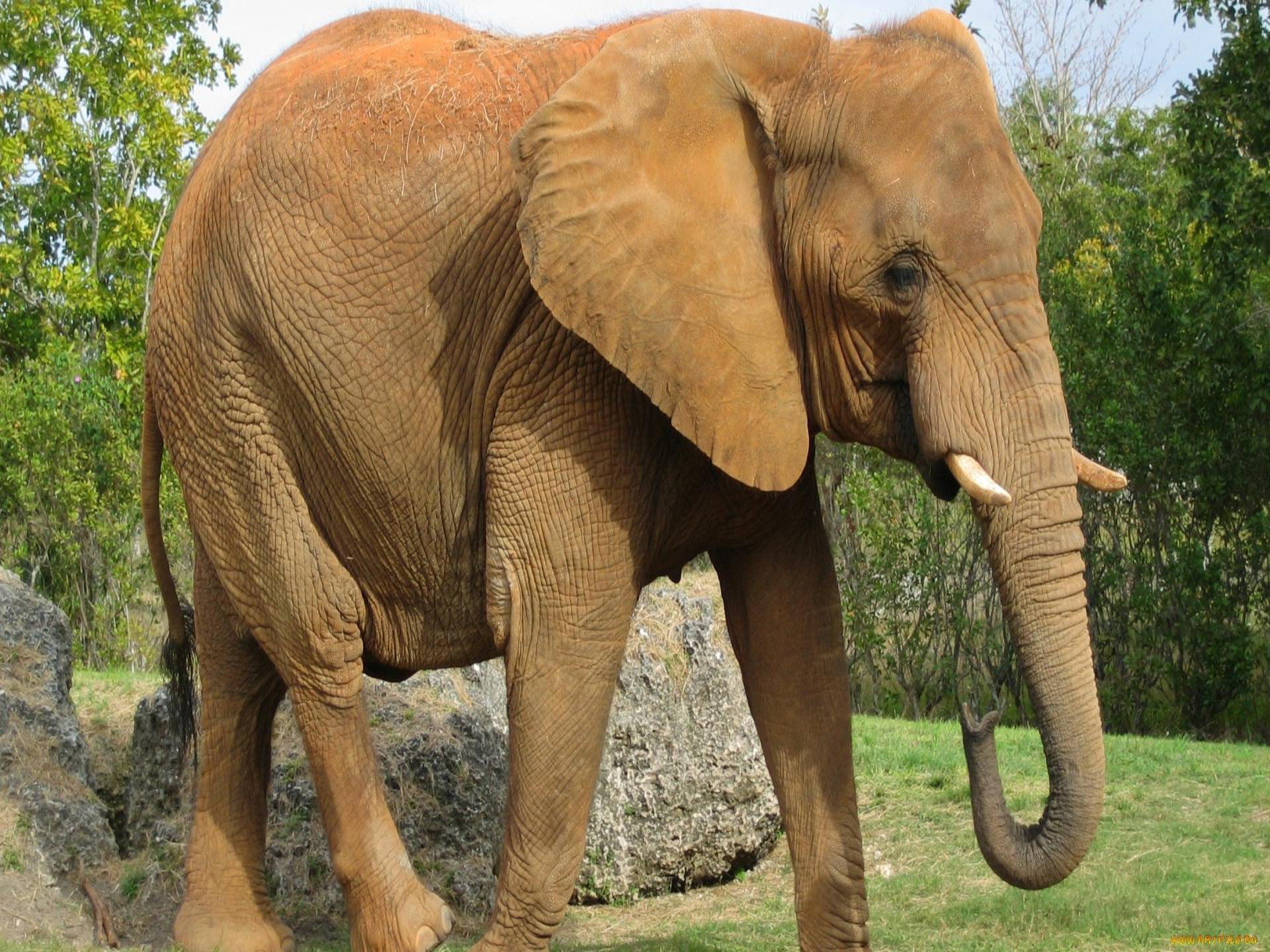
WWW.ARITNE.RU

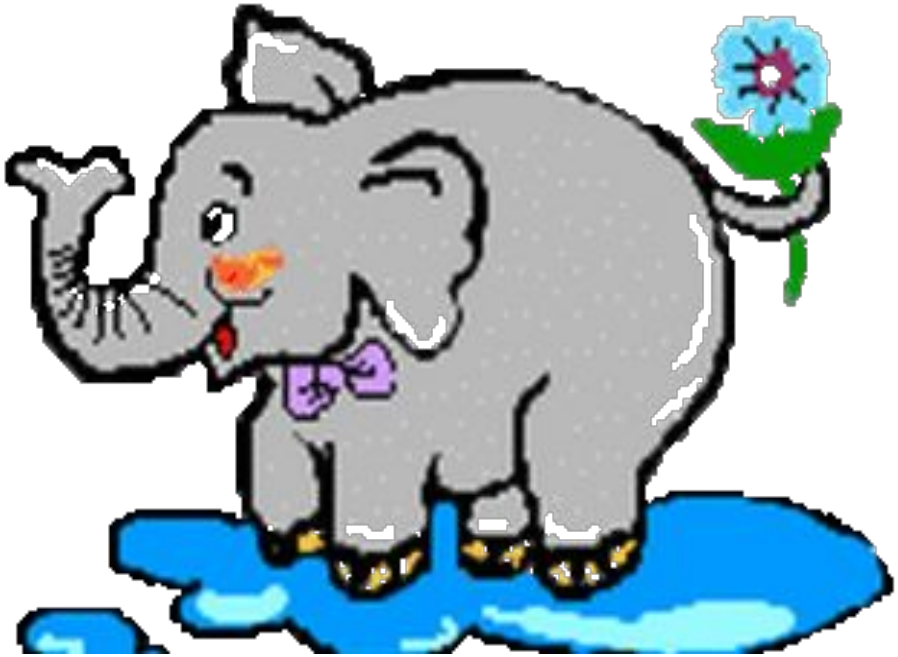

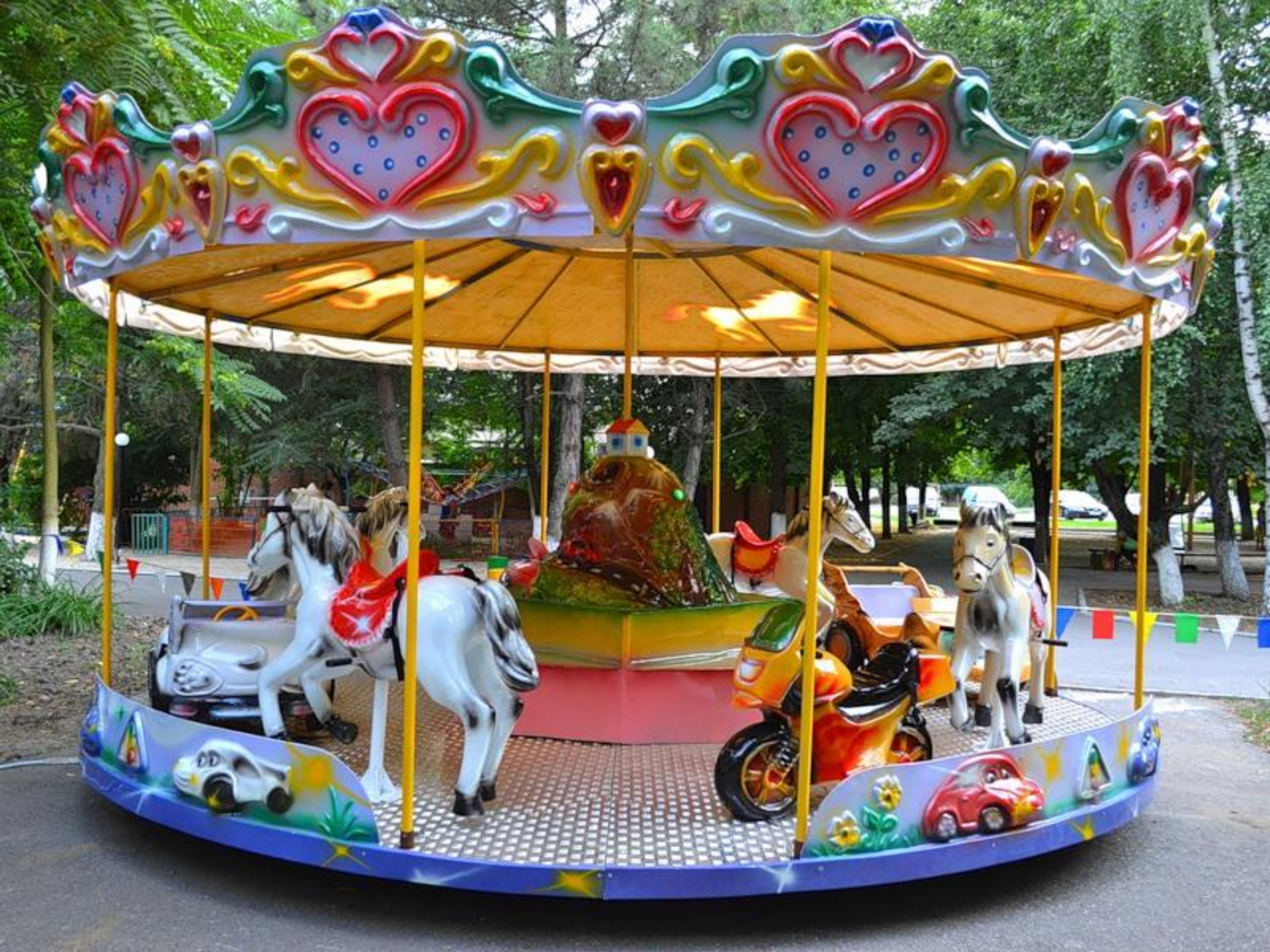

Вы сидите в самолёте, впереди вас лошадь, сзади автомобиль. Где Вы находитесь?

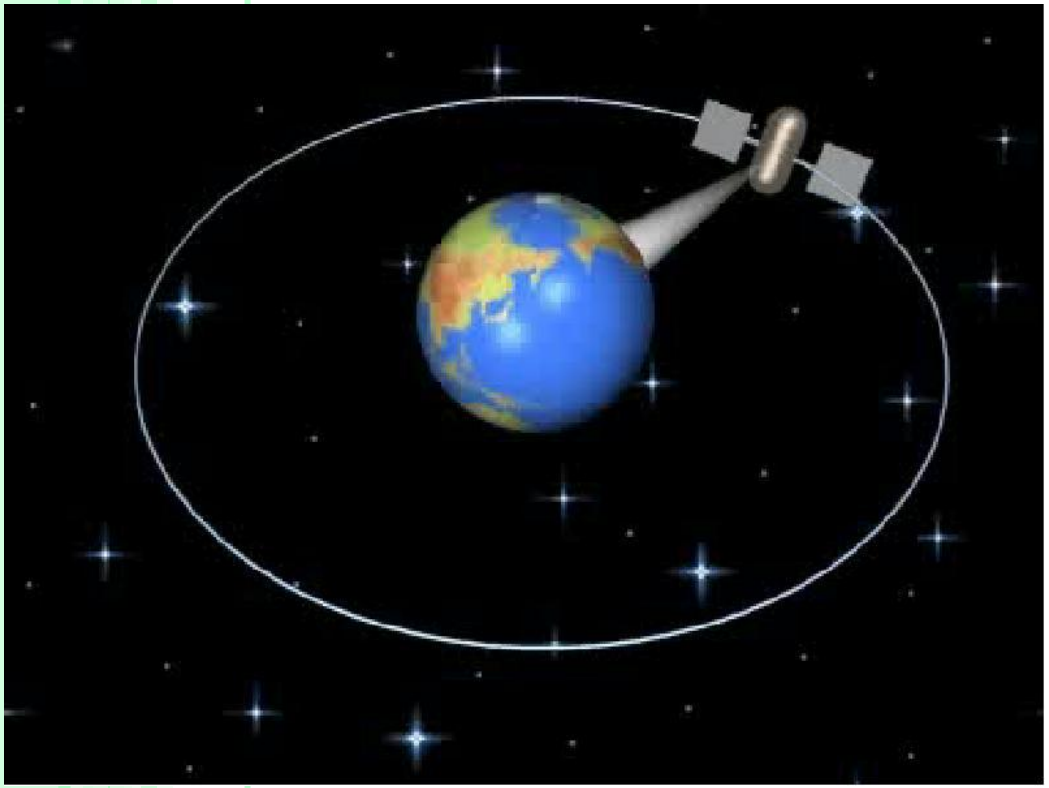

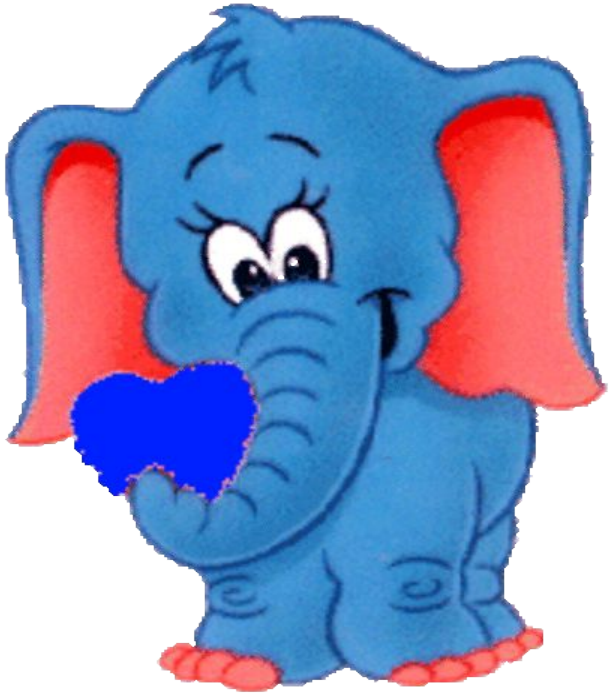

Один оборот вокруг Земли спутник делает за 1 час 40 минут, а другой за 100 минут. Как такое может быть?

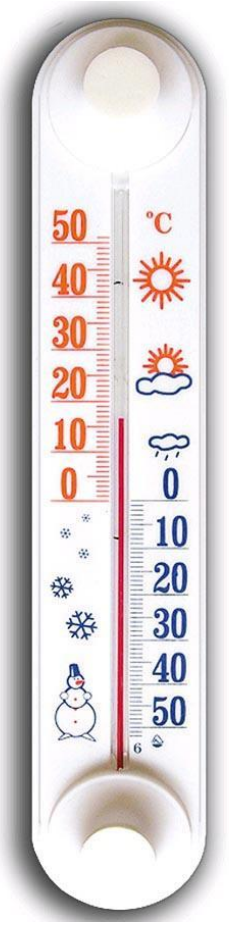

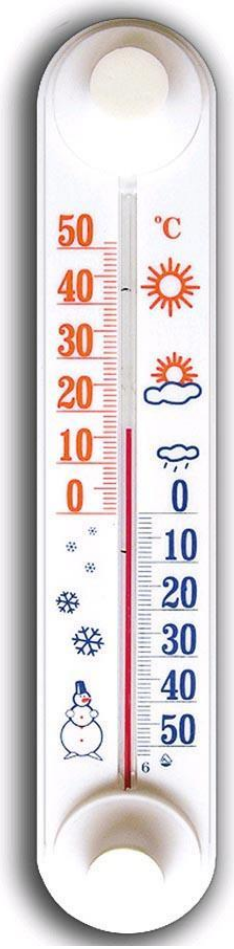

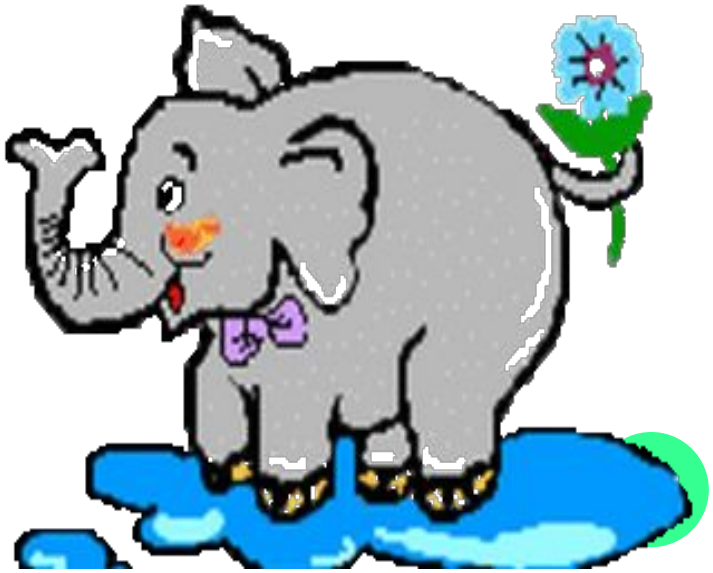

Термометр показывает плюс 15 градусов. Сколько градусов покажут два таких термометра?

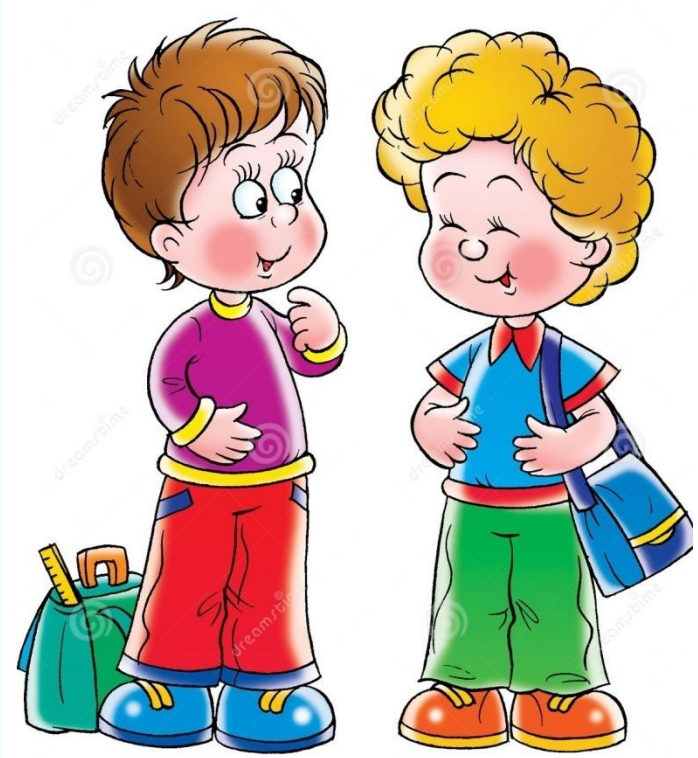

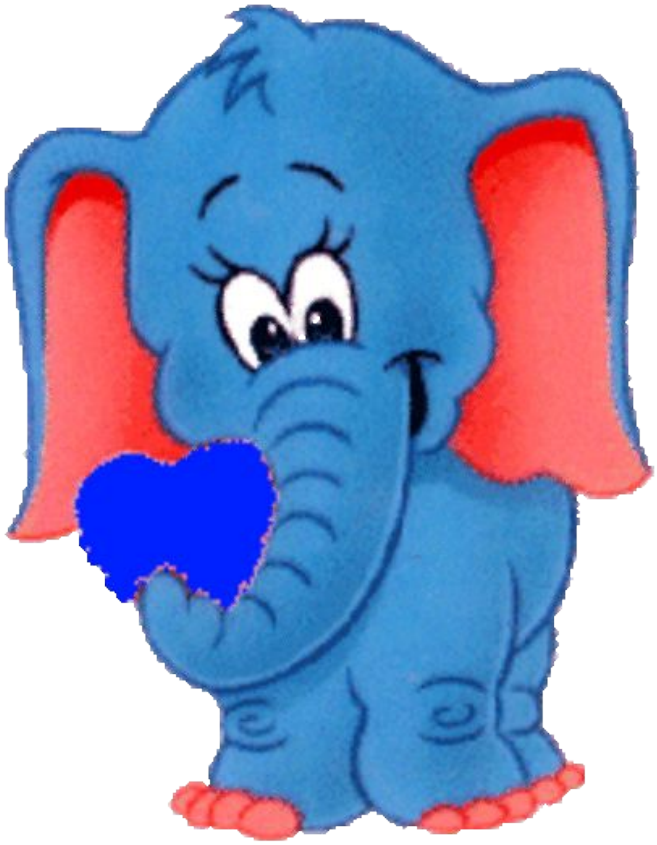

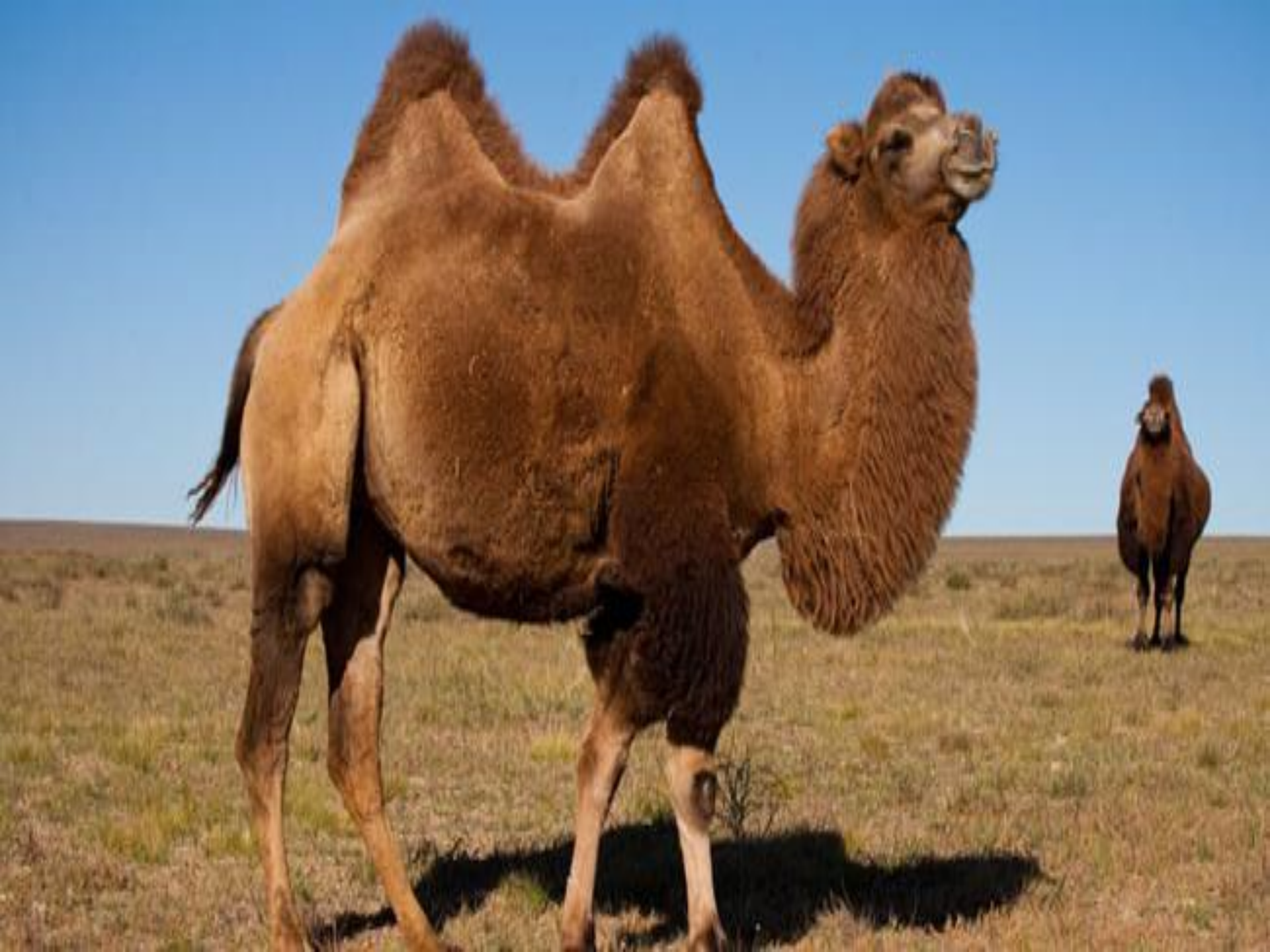

Саша тратит на дорогу в школу 10 минут. Сколько времени он потратит, если пойдёт вместе с другом?

Домашнее задание

учебник часть 2

стр.21№18

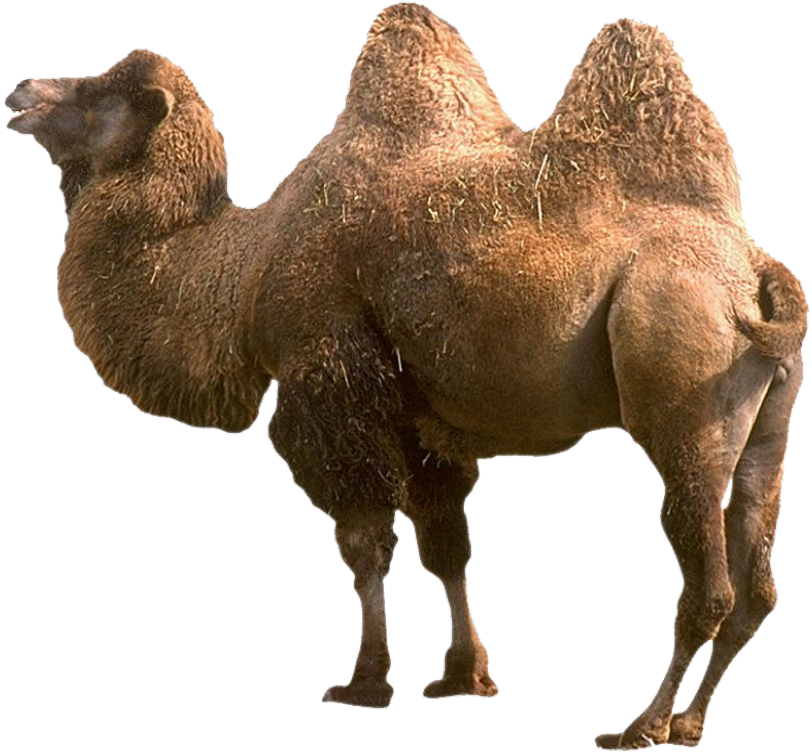

реши примеры

Всем спасибо наше путешествие закончилось

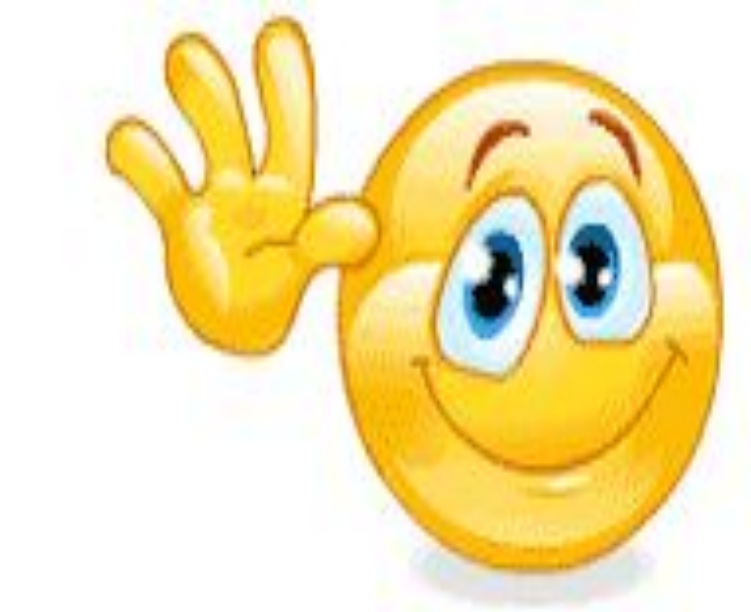

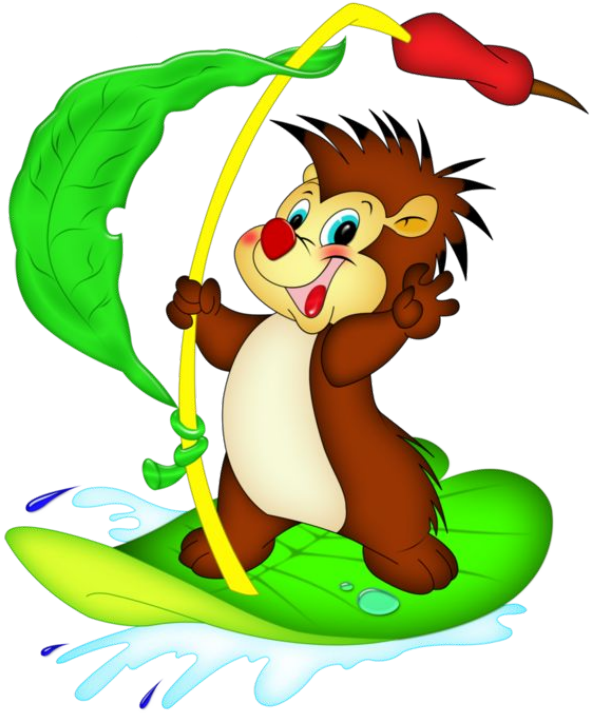