«Математическая карусель»

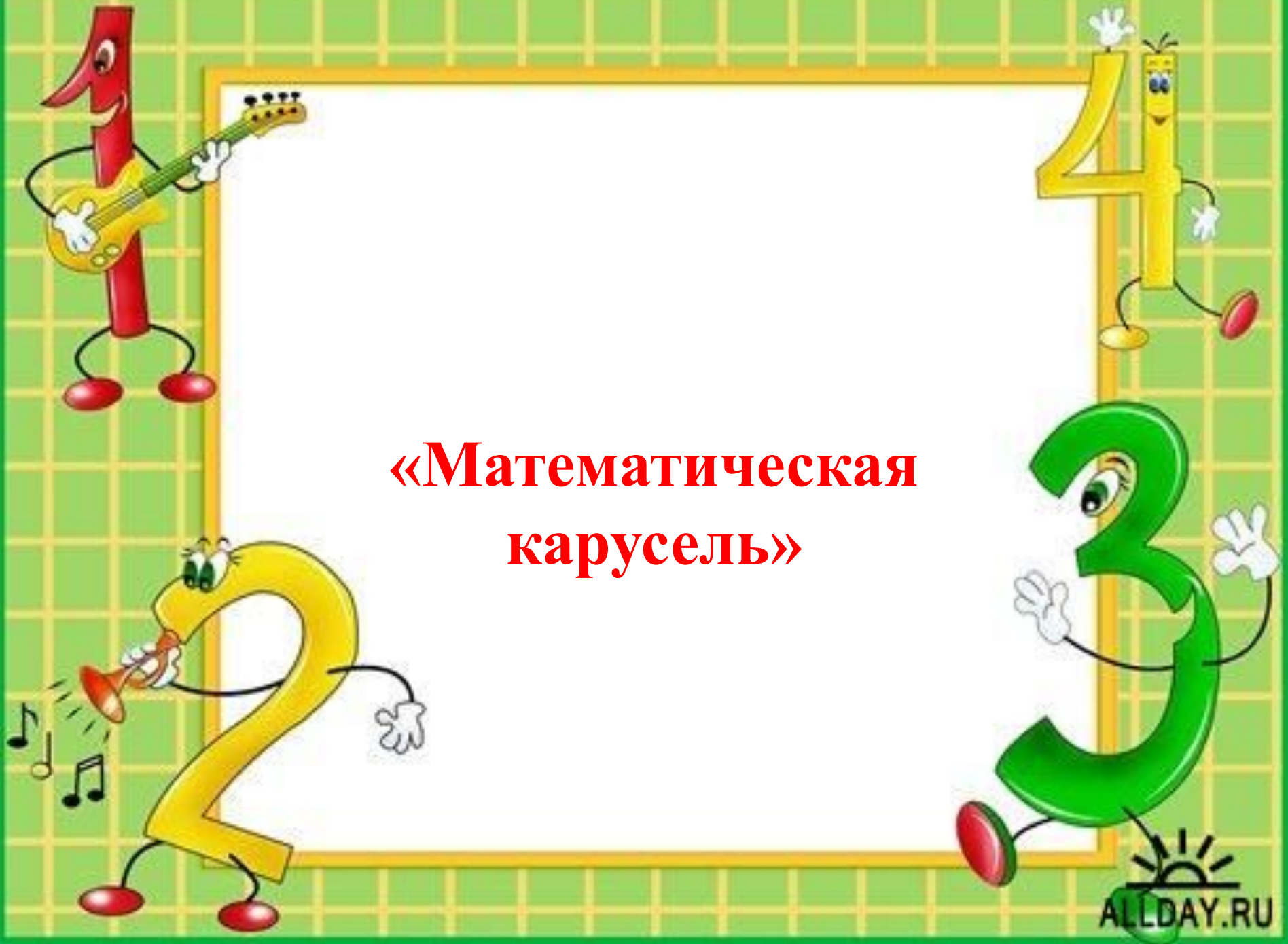

Поиграем в игру «ФУТБОЛ»

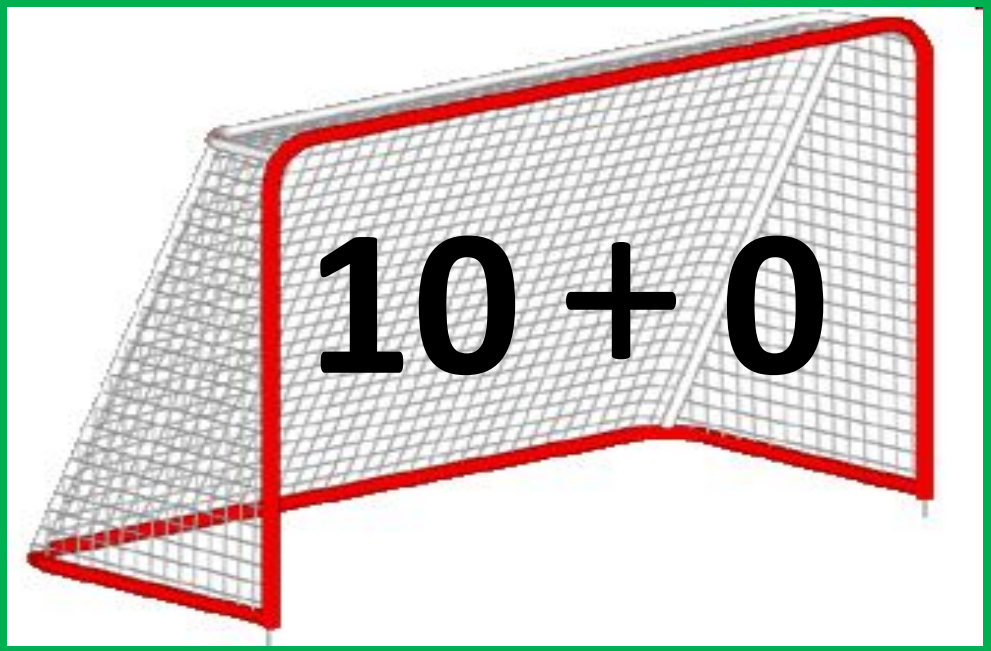

MAMO!

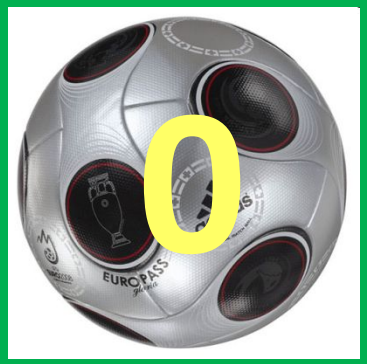

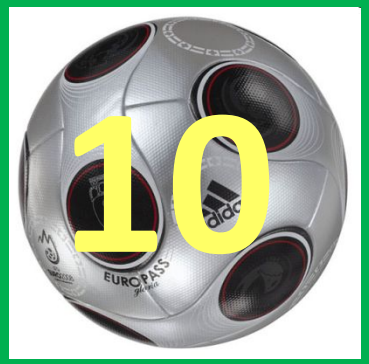

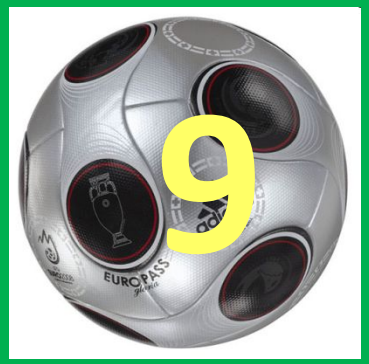

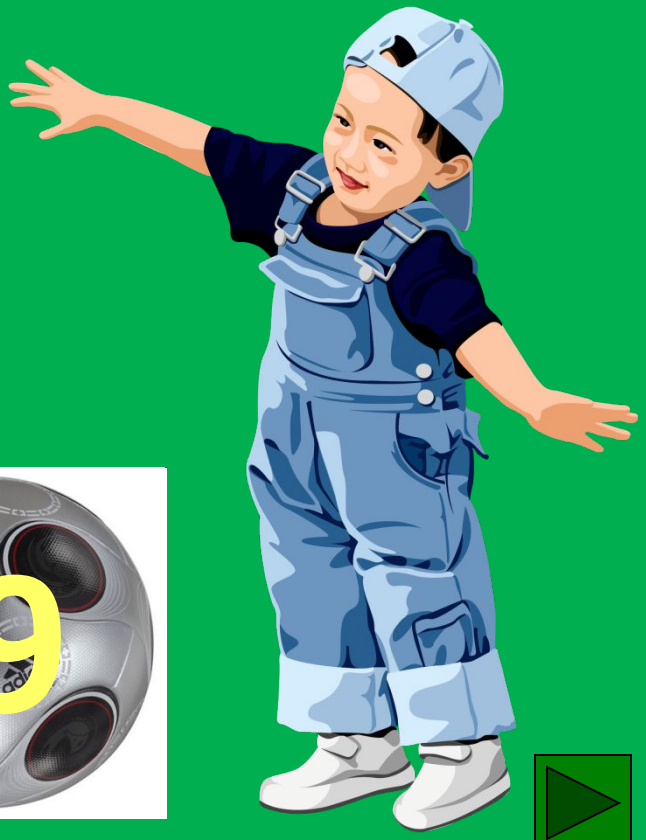

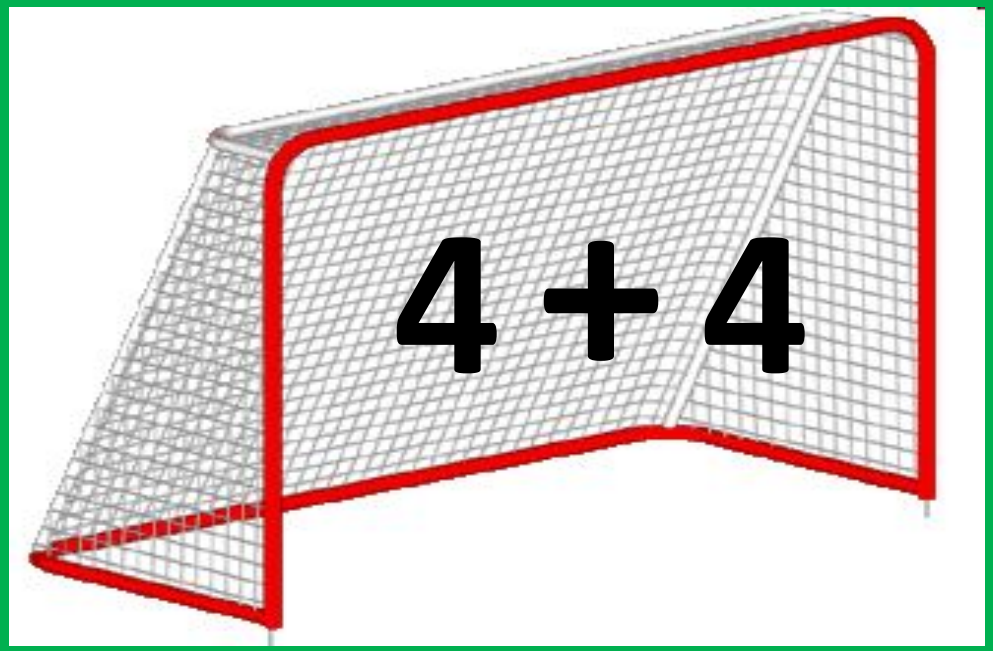

MAMO!

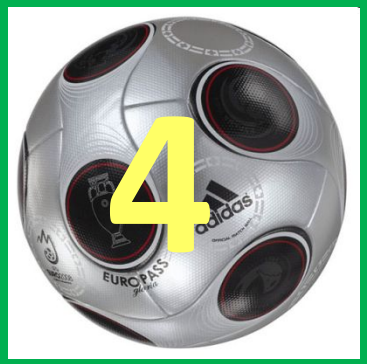

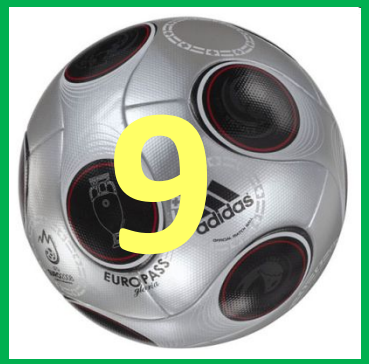

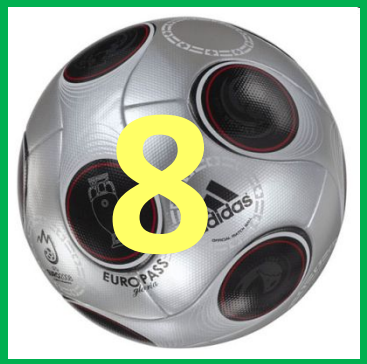

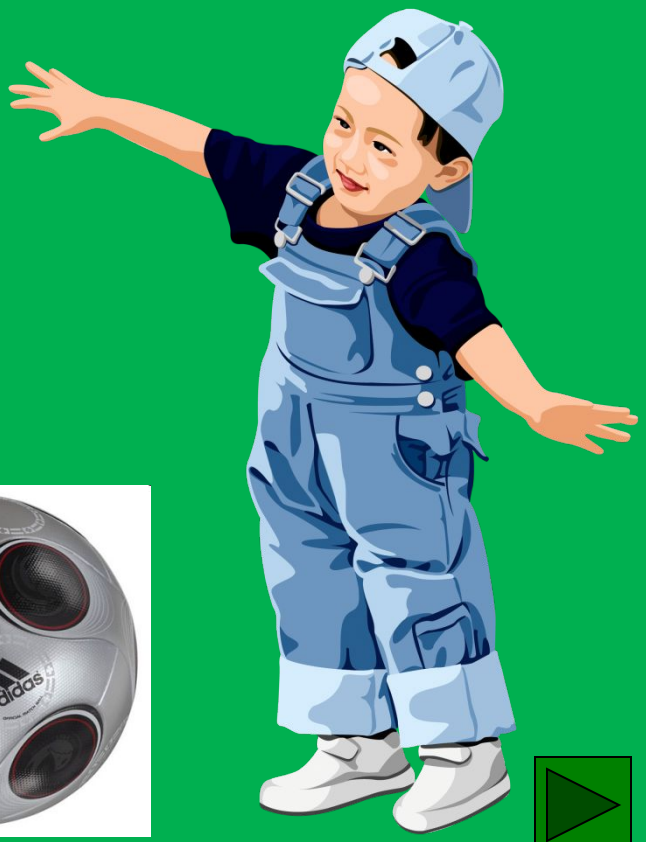

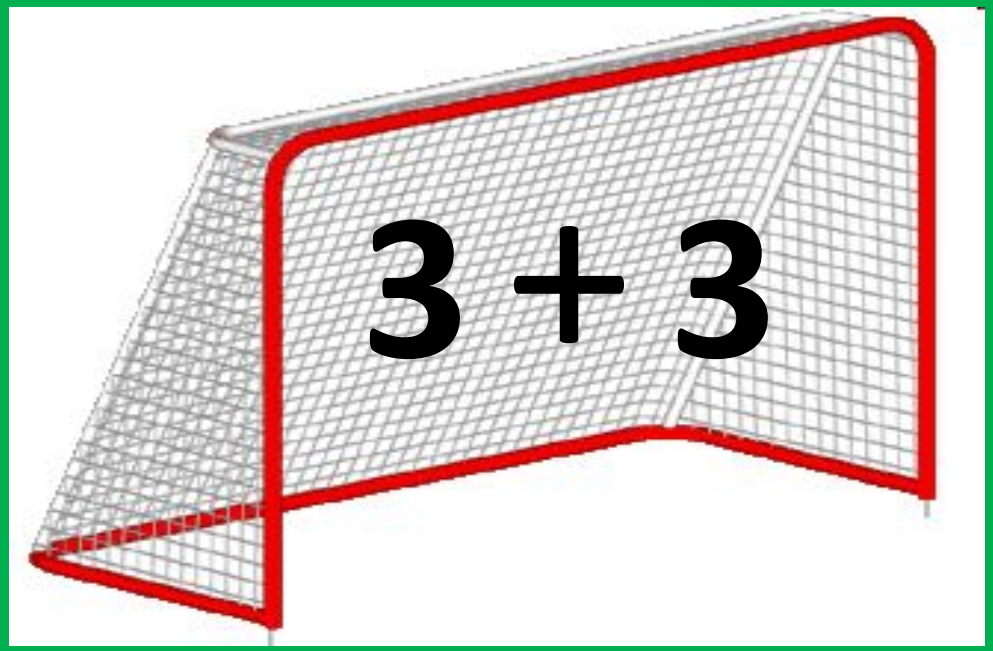

MAMO!

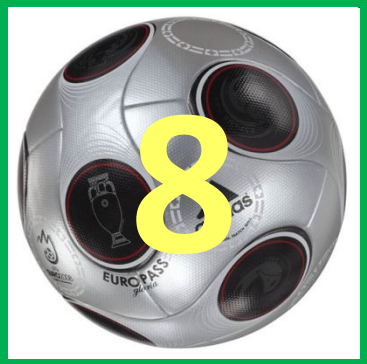

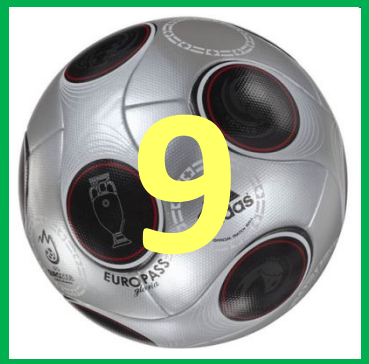

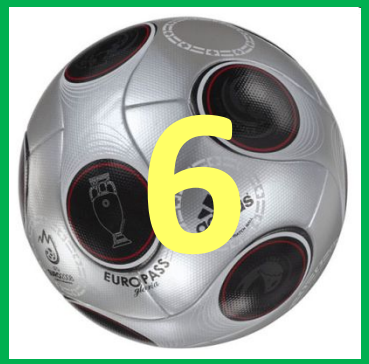

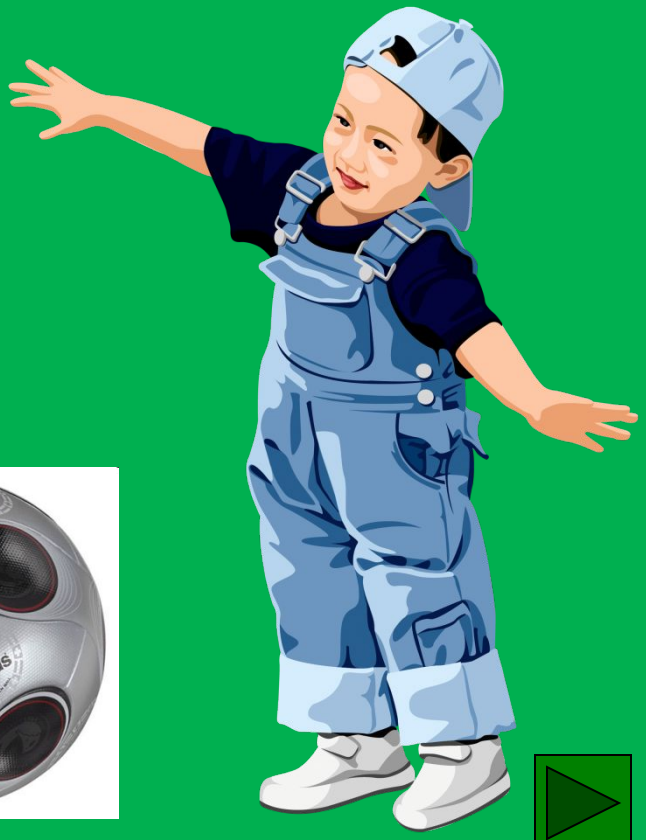

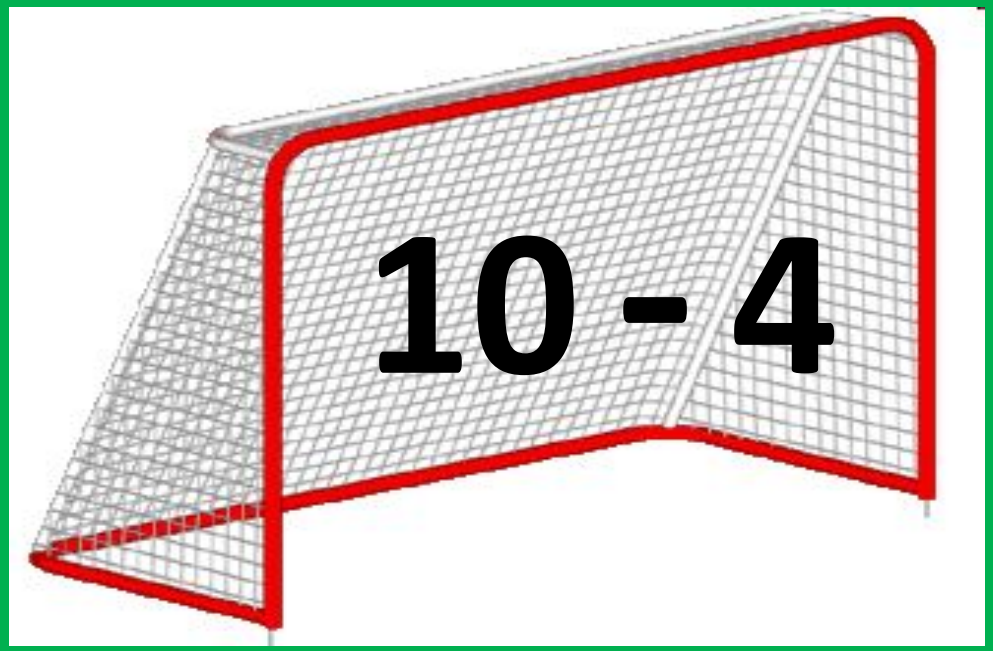

Mamb!

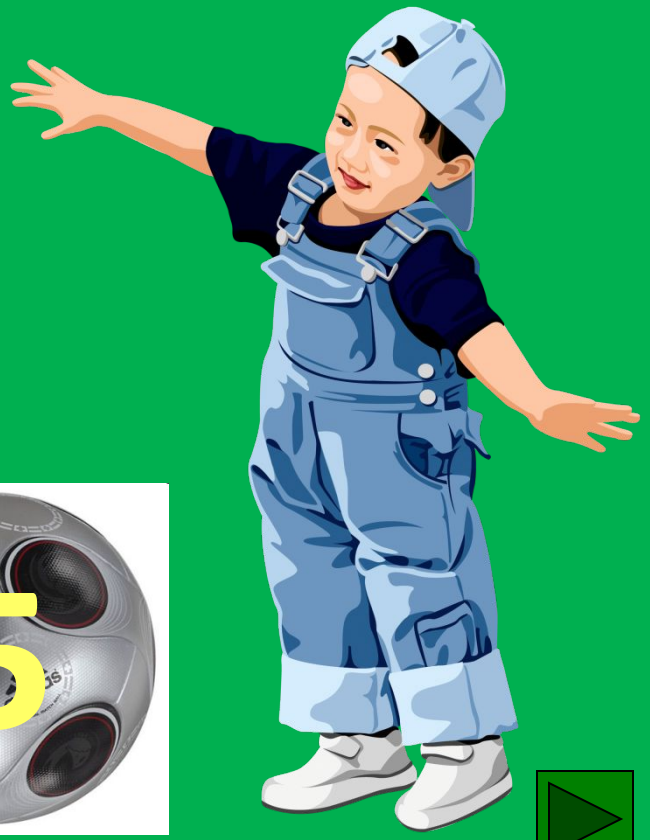

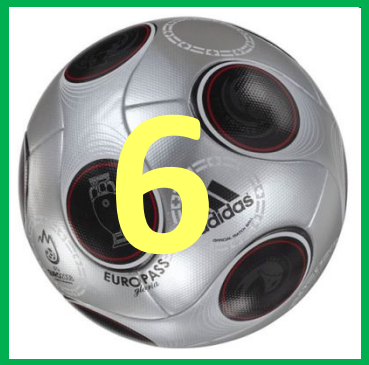

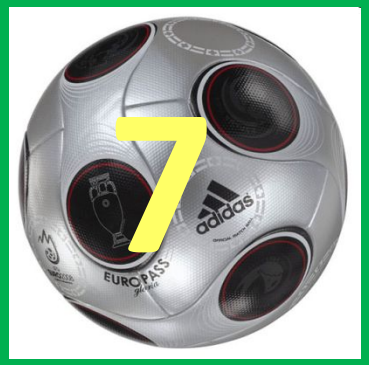

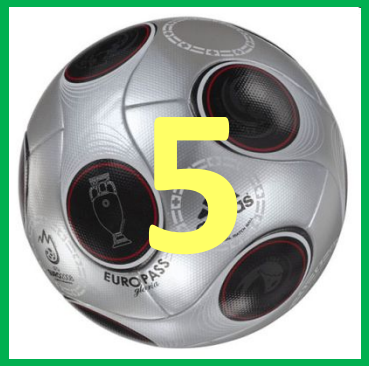

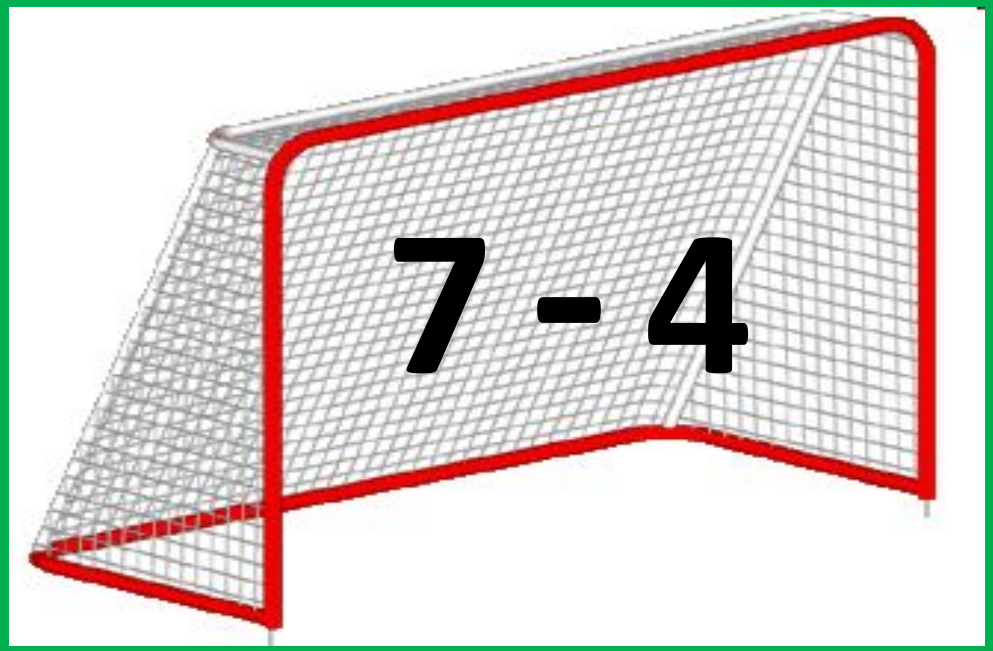

MAMO!

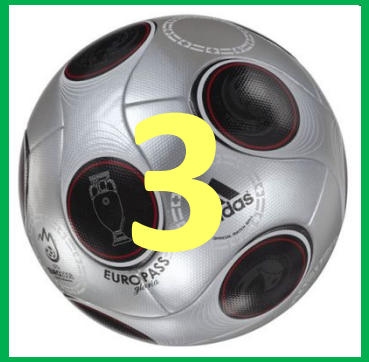

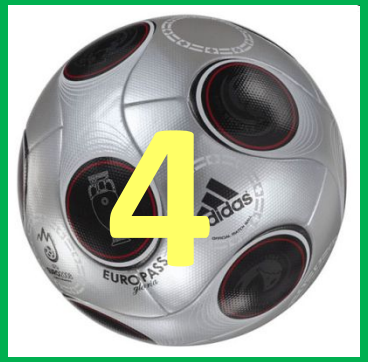

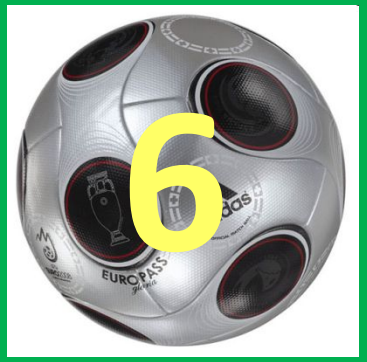

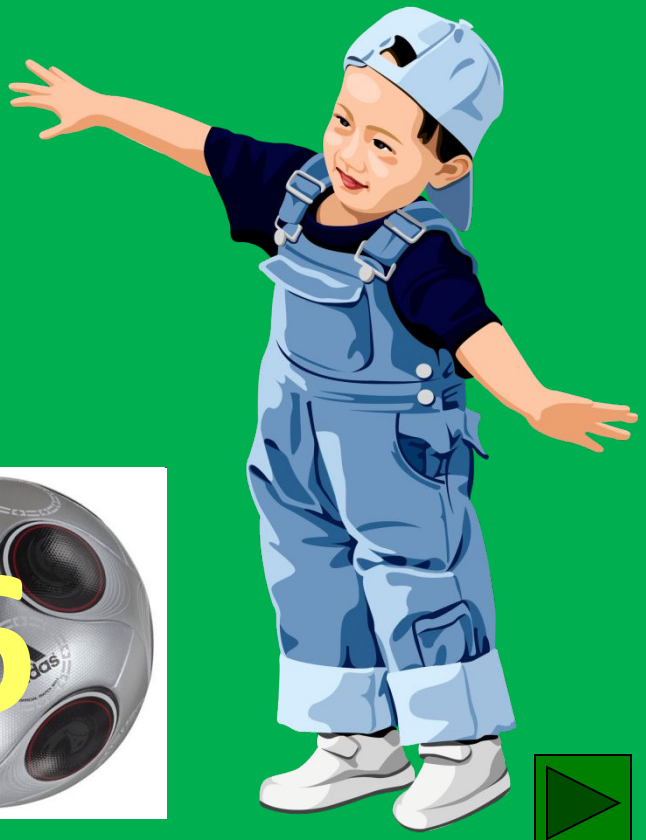

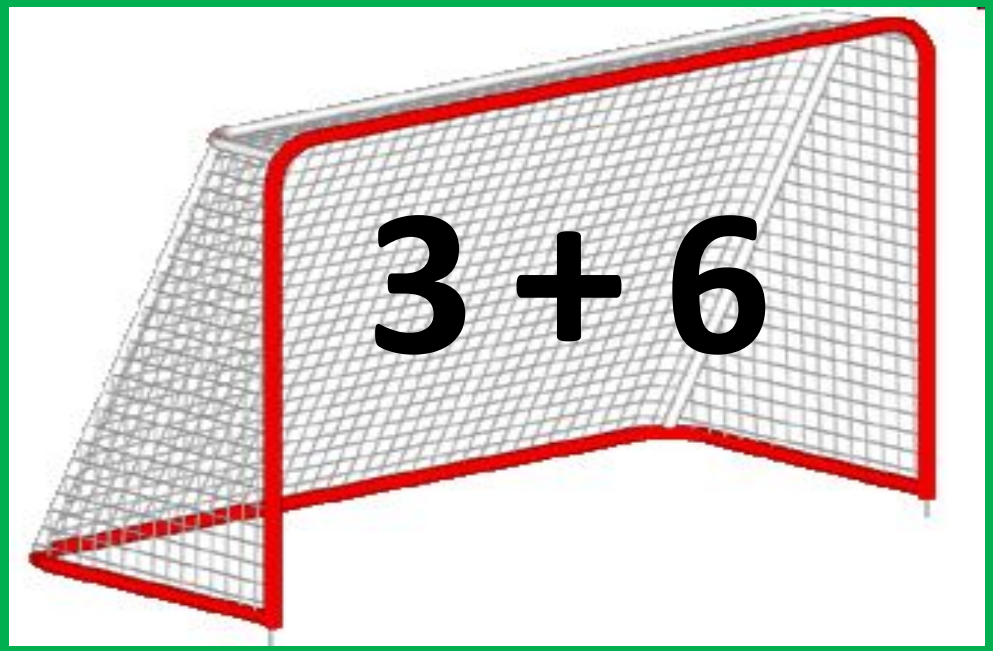

MAMO!

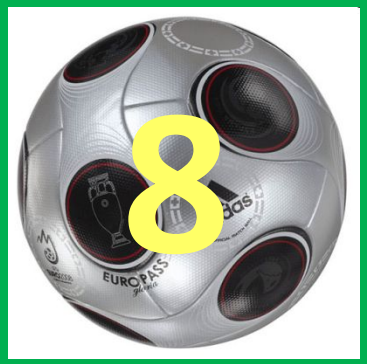

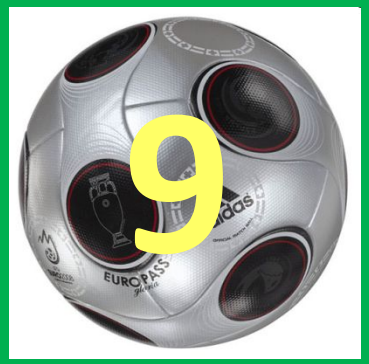

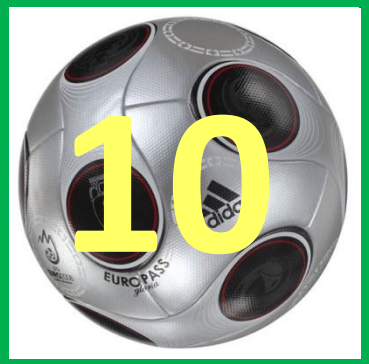

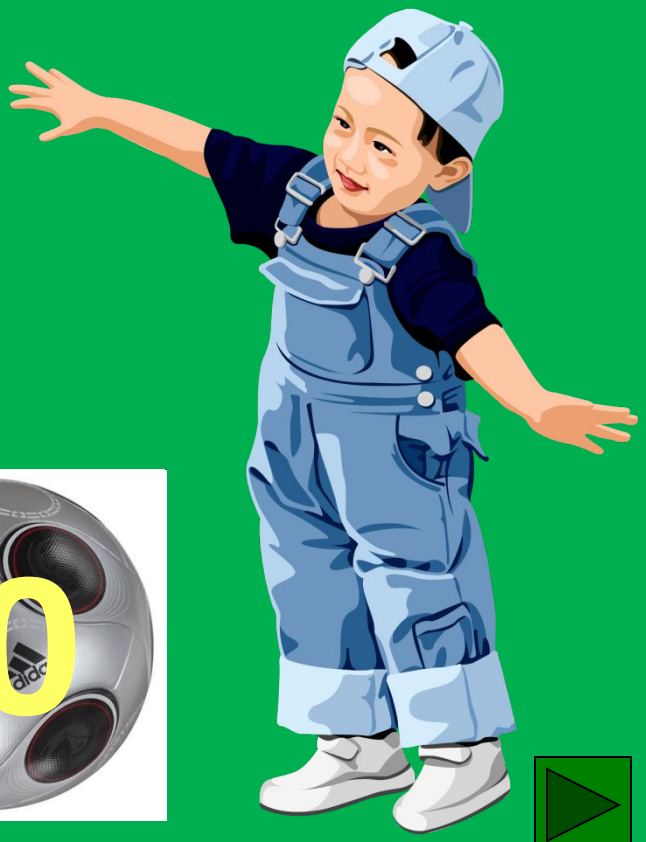

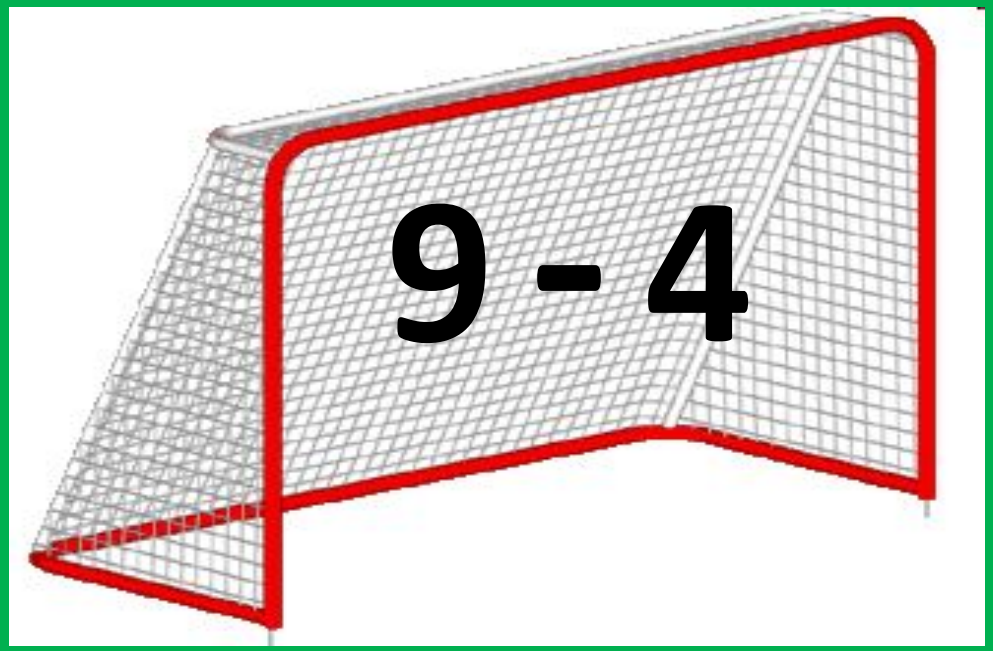

MAMO!

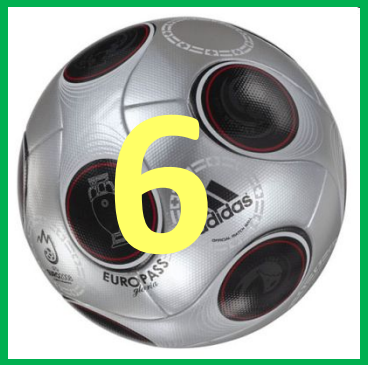

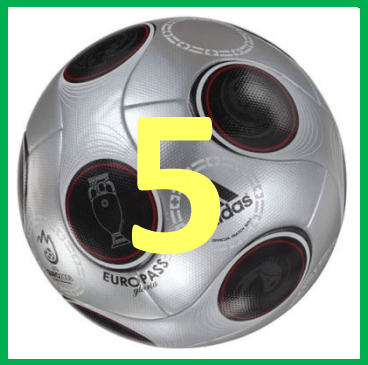

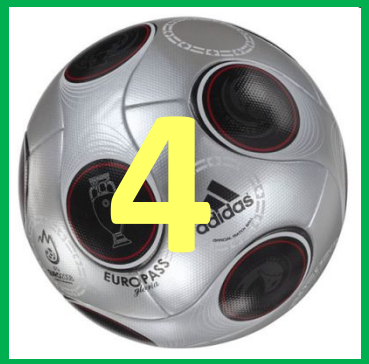

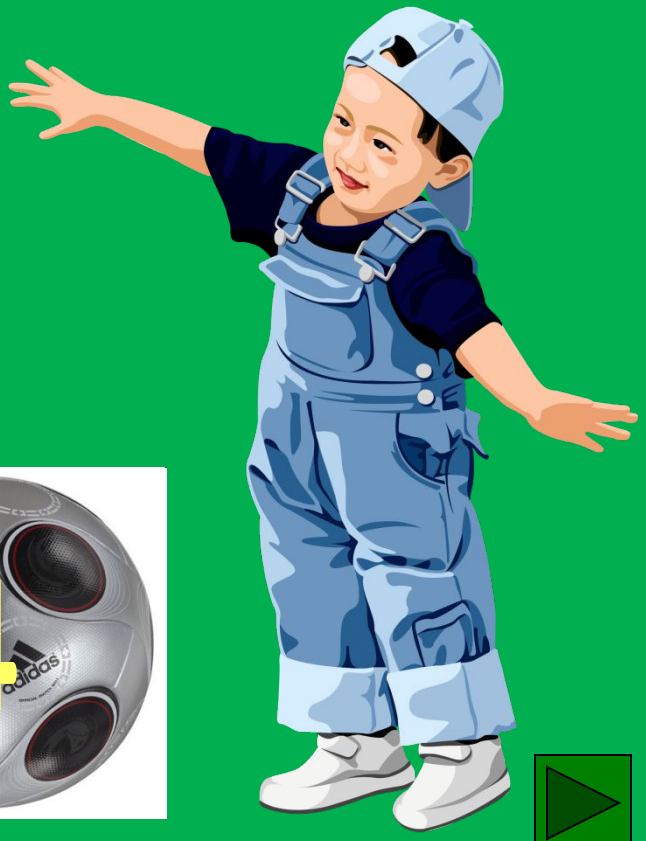

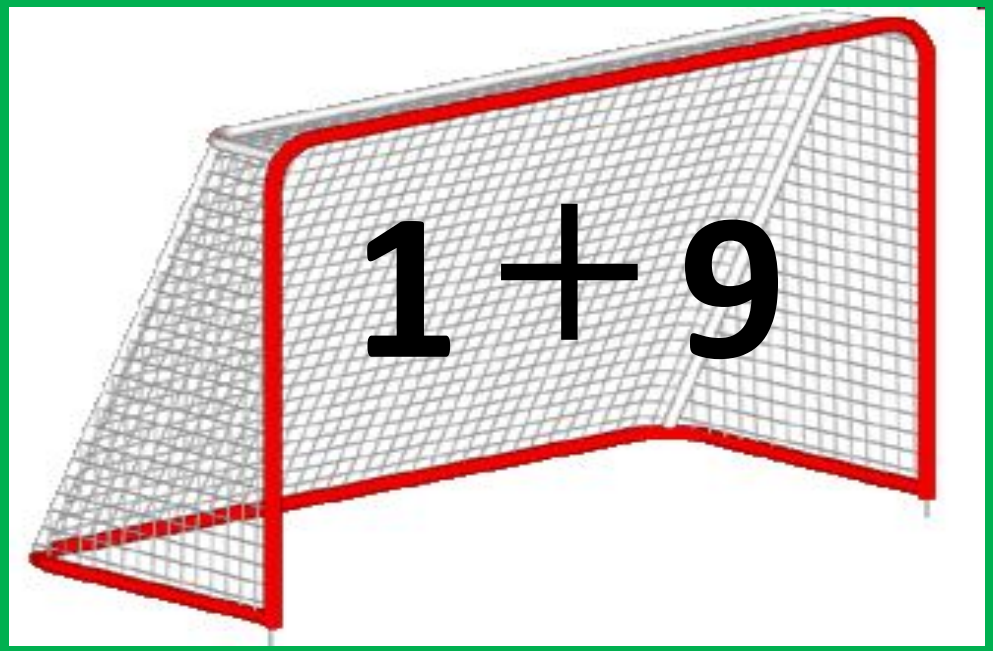

MAMO!

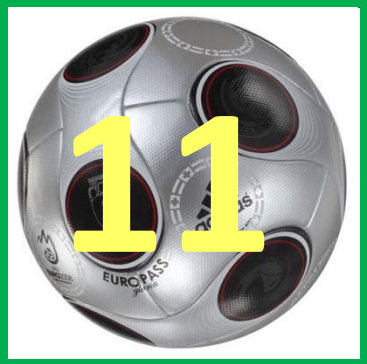

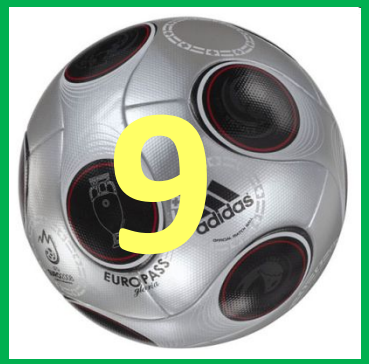

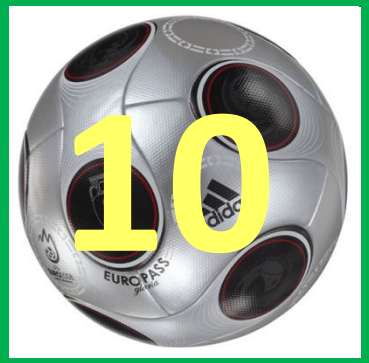

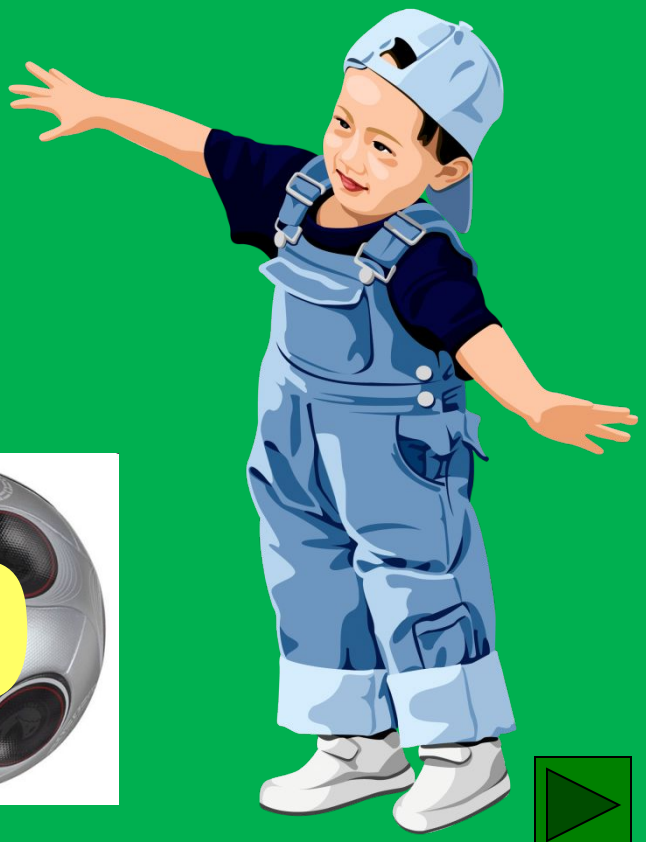

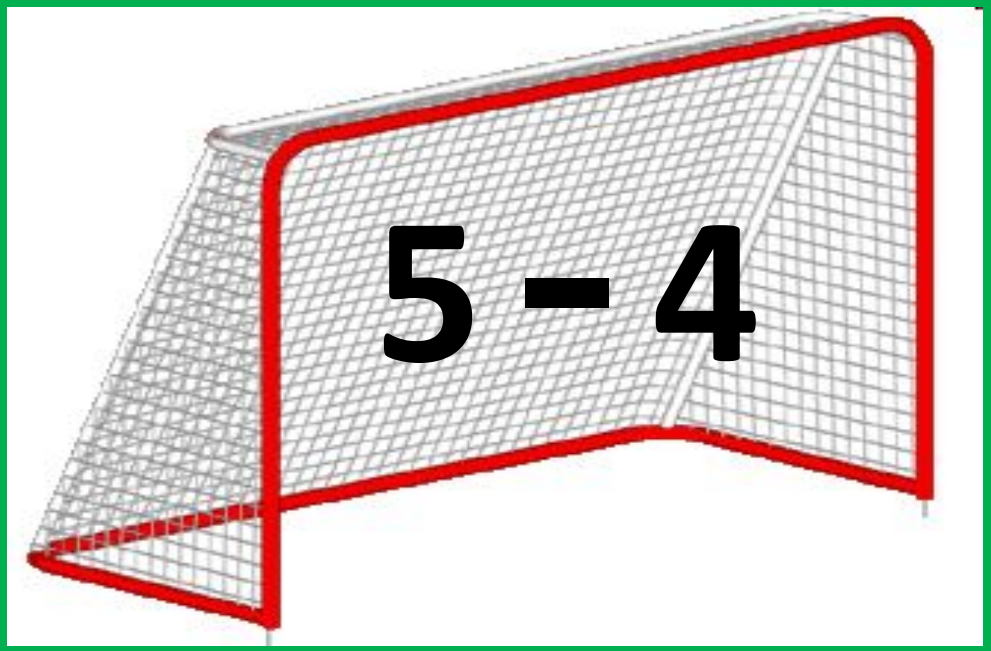

MAMO!

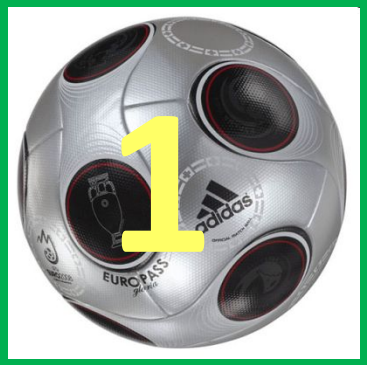

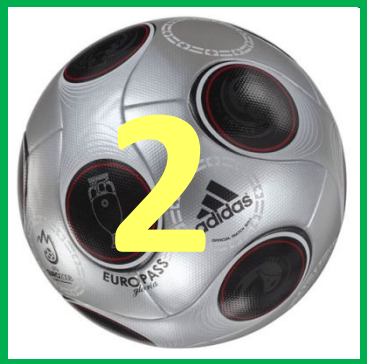

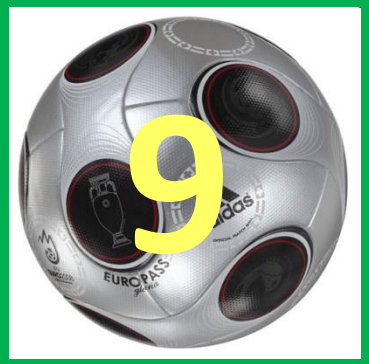

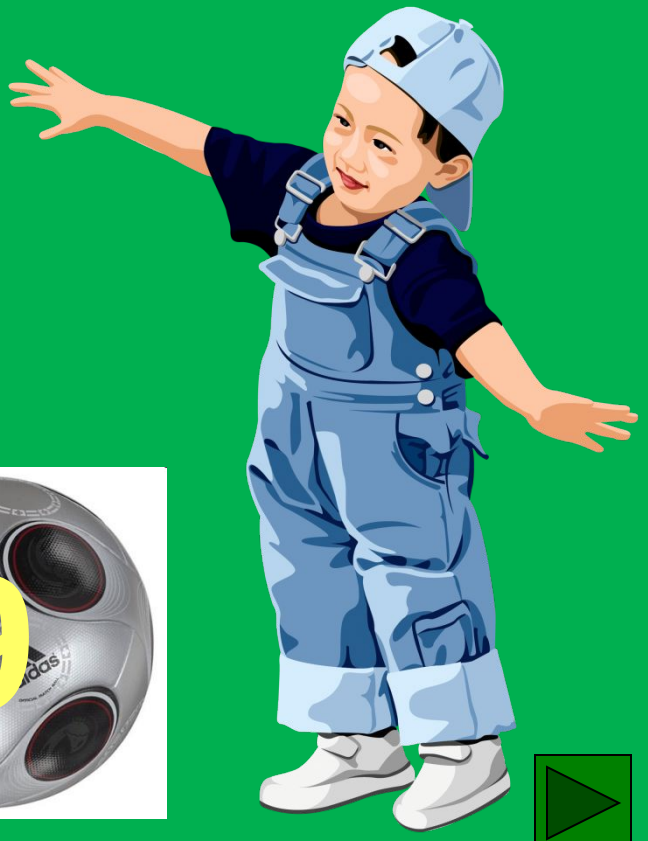

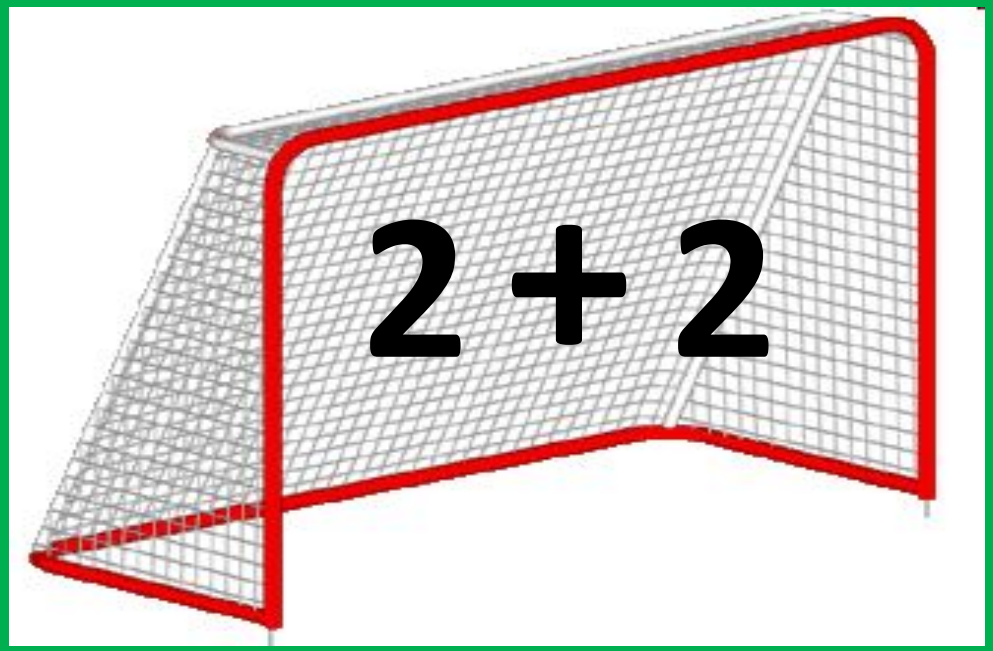

MAMO!

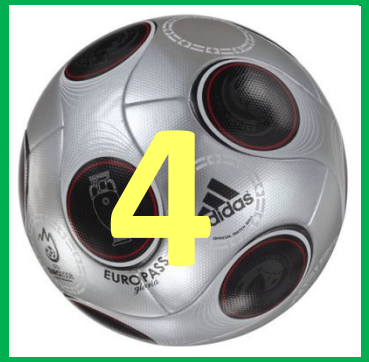

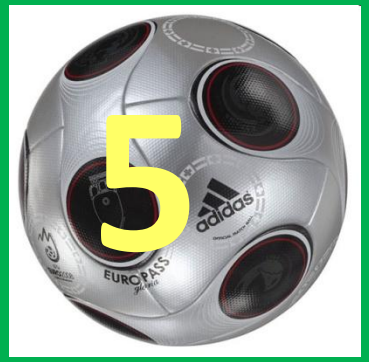

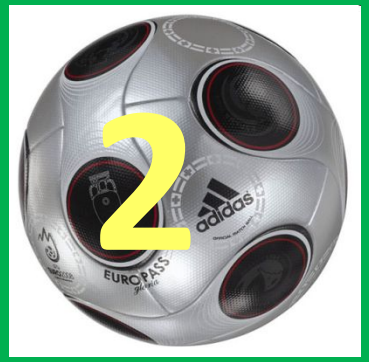

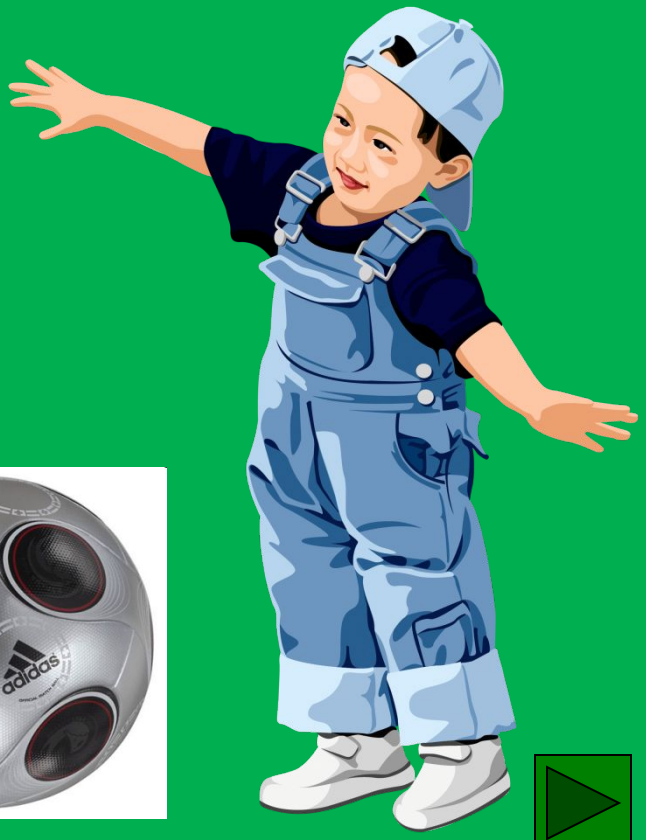

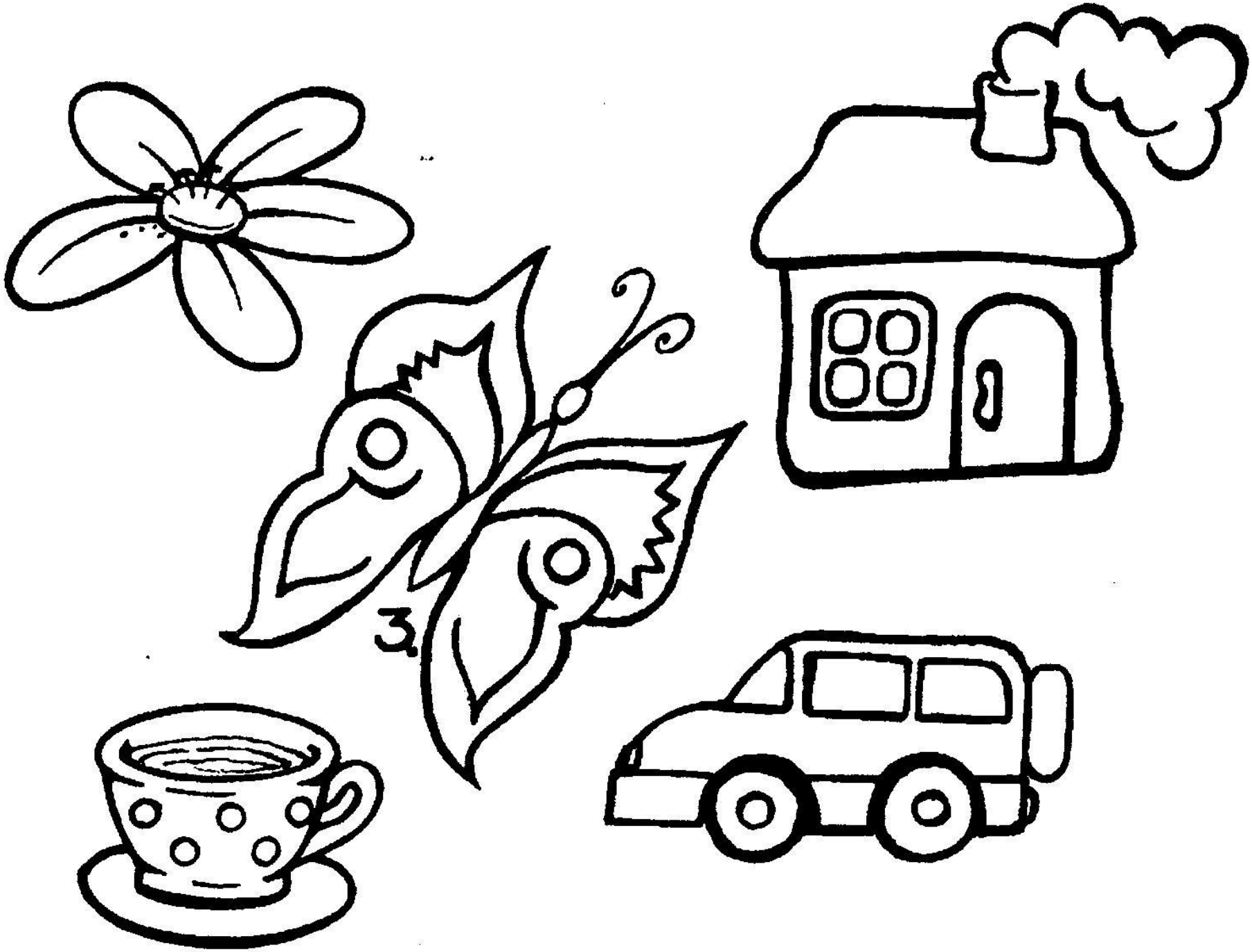

Посмотрите на рисунок 15 секунд. Постарайтесь запомнить все, что изображено на рисунке.

3

Постарайтесь ответить на следующие вопросы:

1.

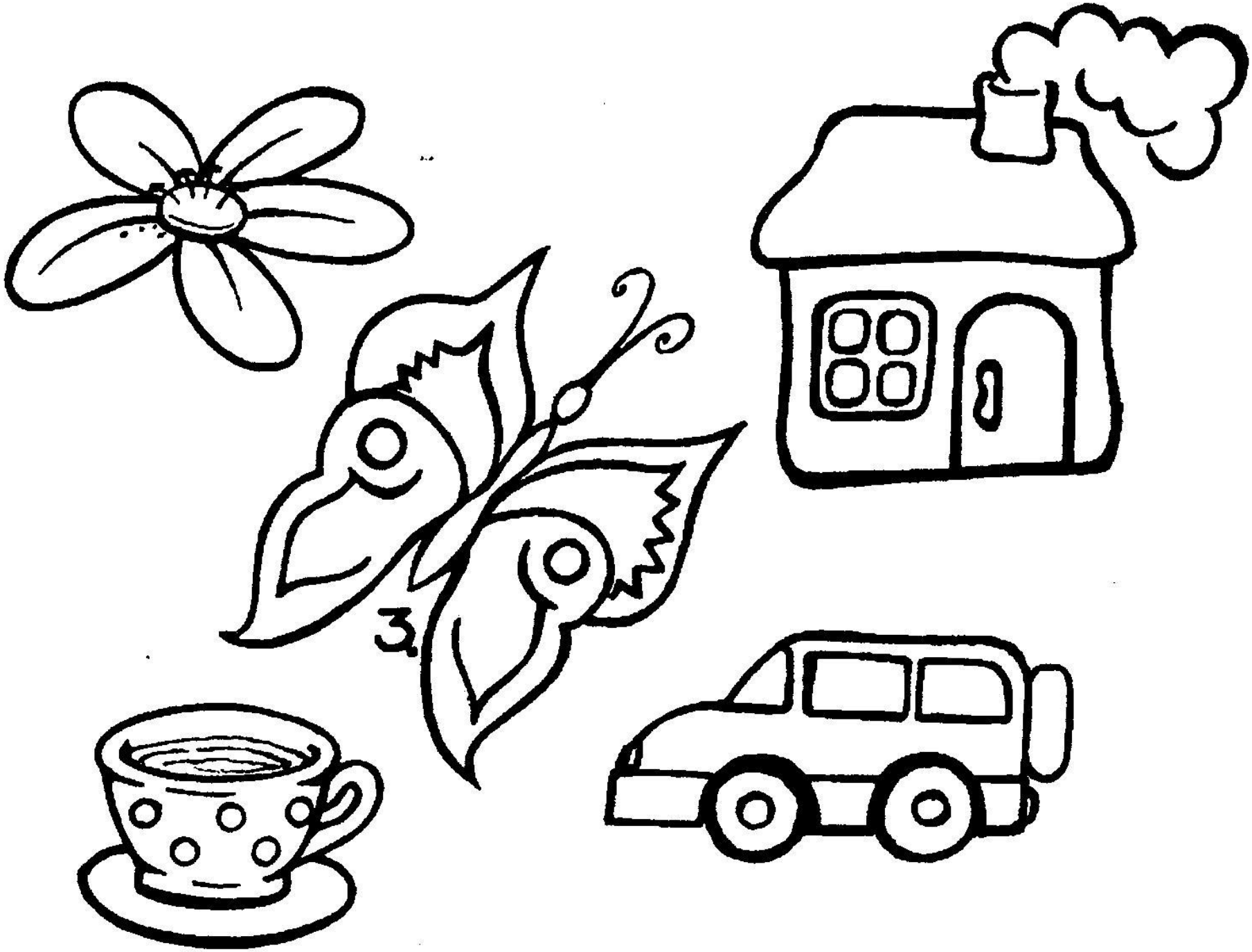

Сколько лепестков у цветка?

3

Постарайтесь ответить на следующие вопросы:

2.

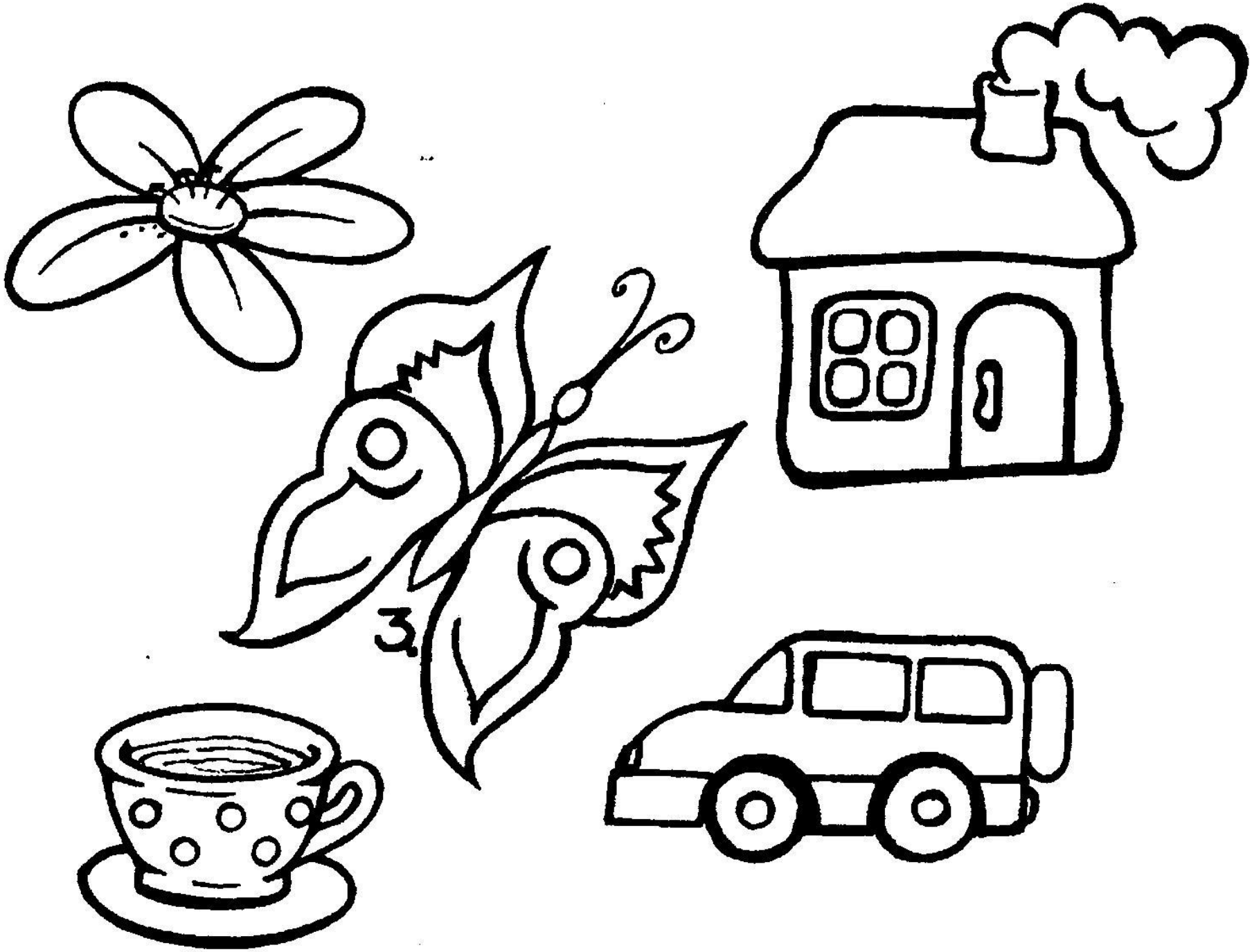

Какой предмет изображен под номером 3?

3

Постарайтесь ответить на следующие вопросы:

3.

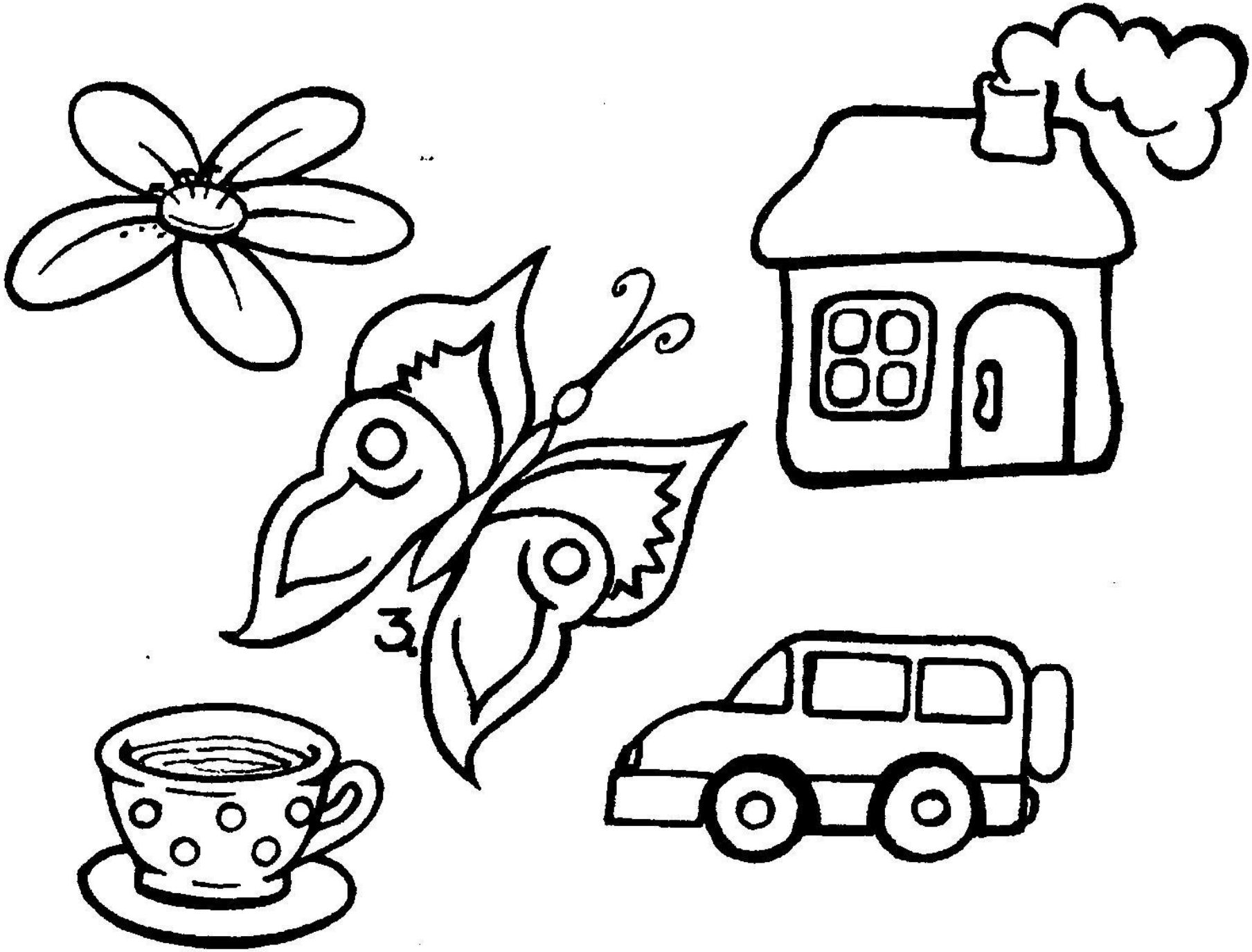

Есть ли ручка на двери дома?

3

Постарайтесь ответить на следующие вопросы:

4.

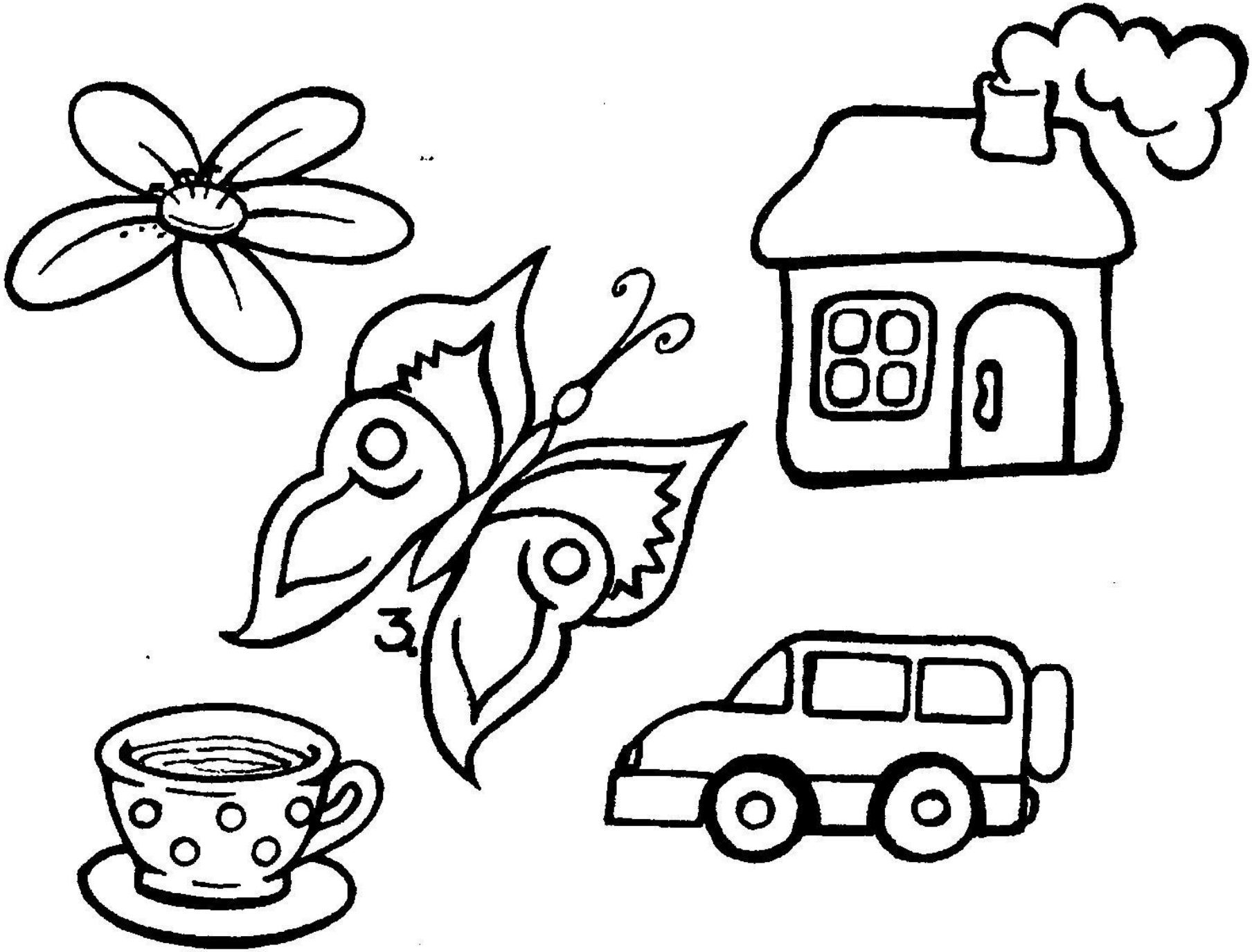

В какую сторону едет машина?

3

Постарайтесь ответить на следующие вопросы:

5.

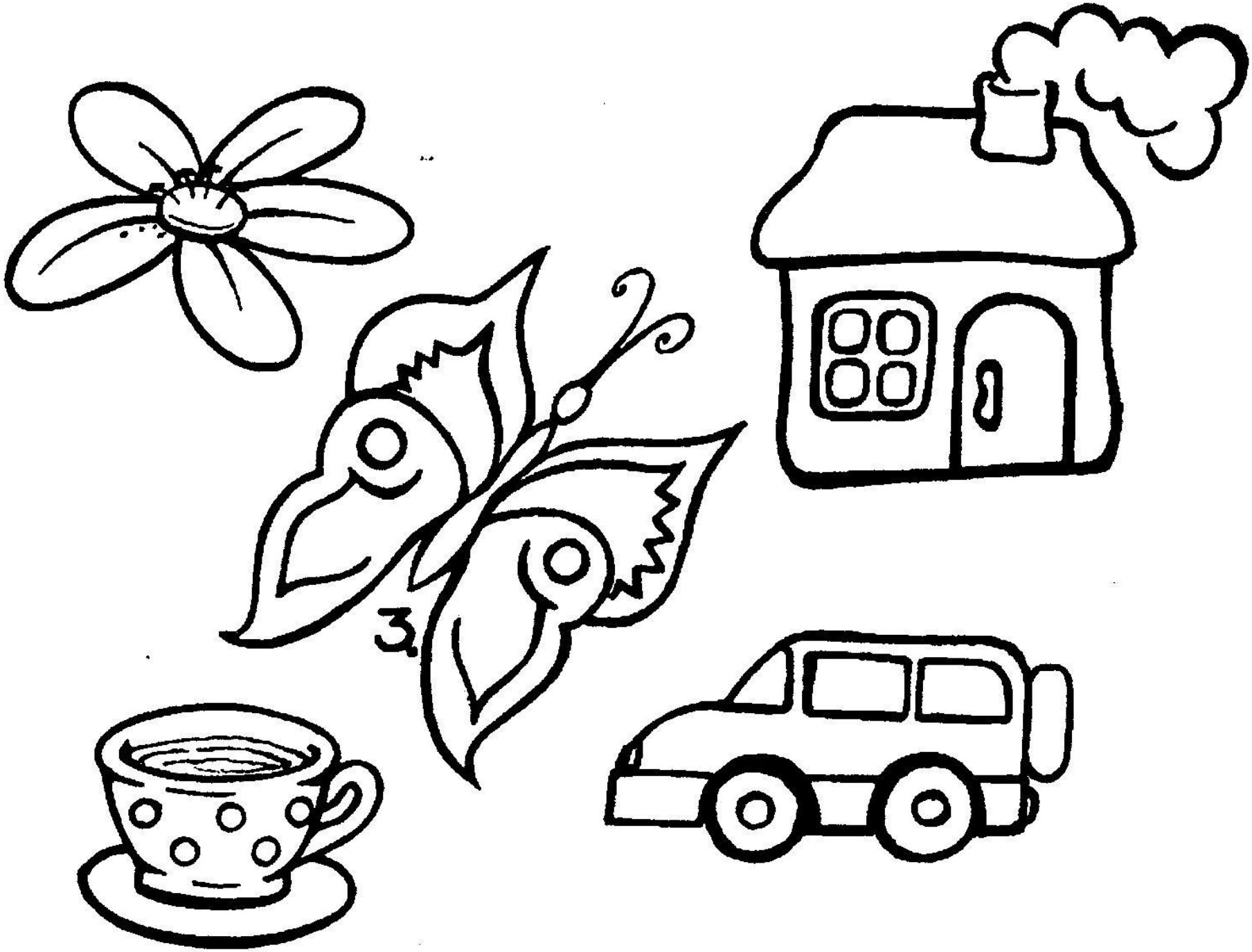

Есть ли в чашке вода?

3

Постарайтесь ответить на следующие вопросы:

6.

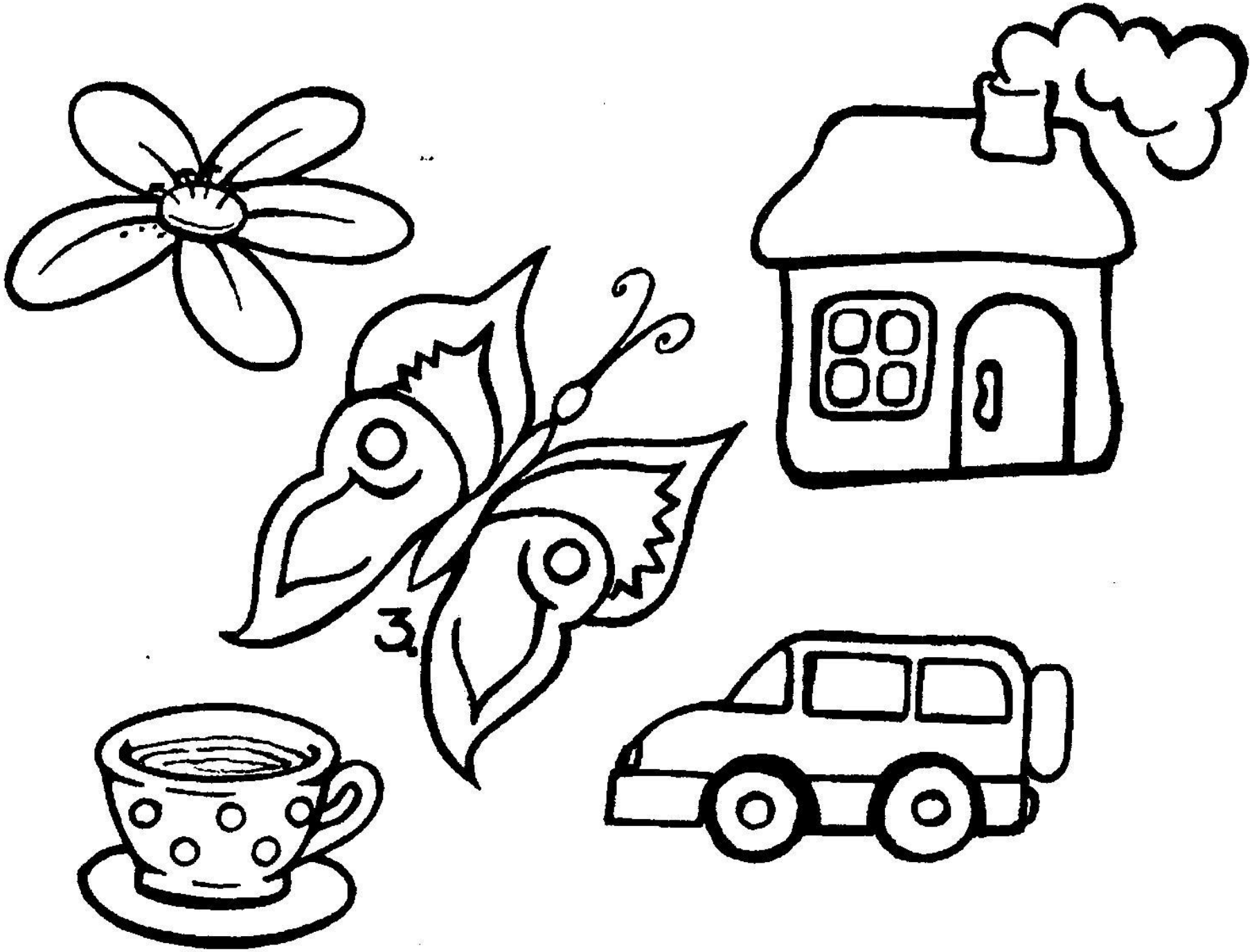

Сколько предметов изображено на рисунке?

3

«Математику уже затем следует учить, что ОНА [illegible] в порядок приводит»

(М.В. [illegible]сов)

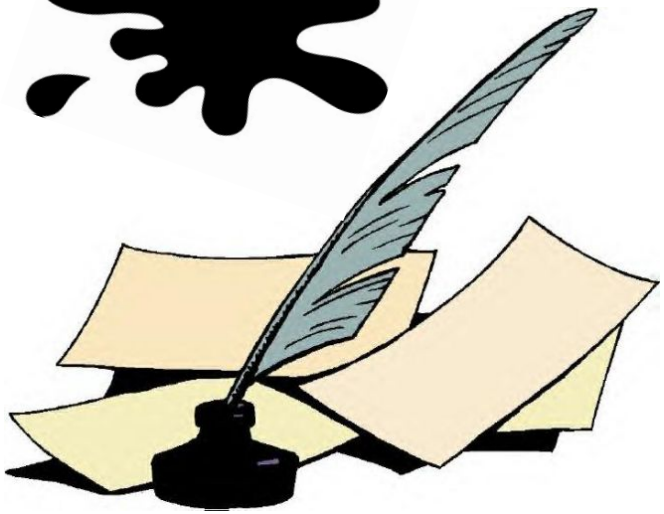

Группировка фигур

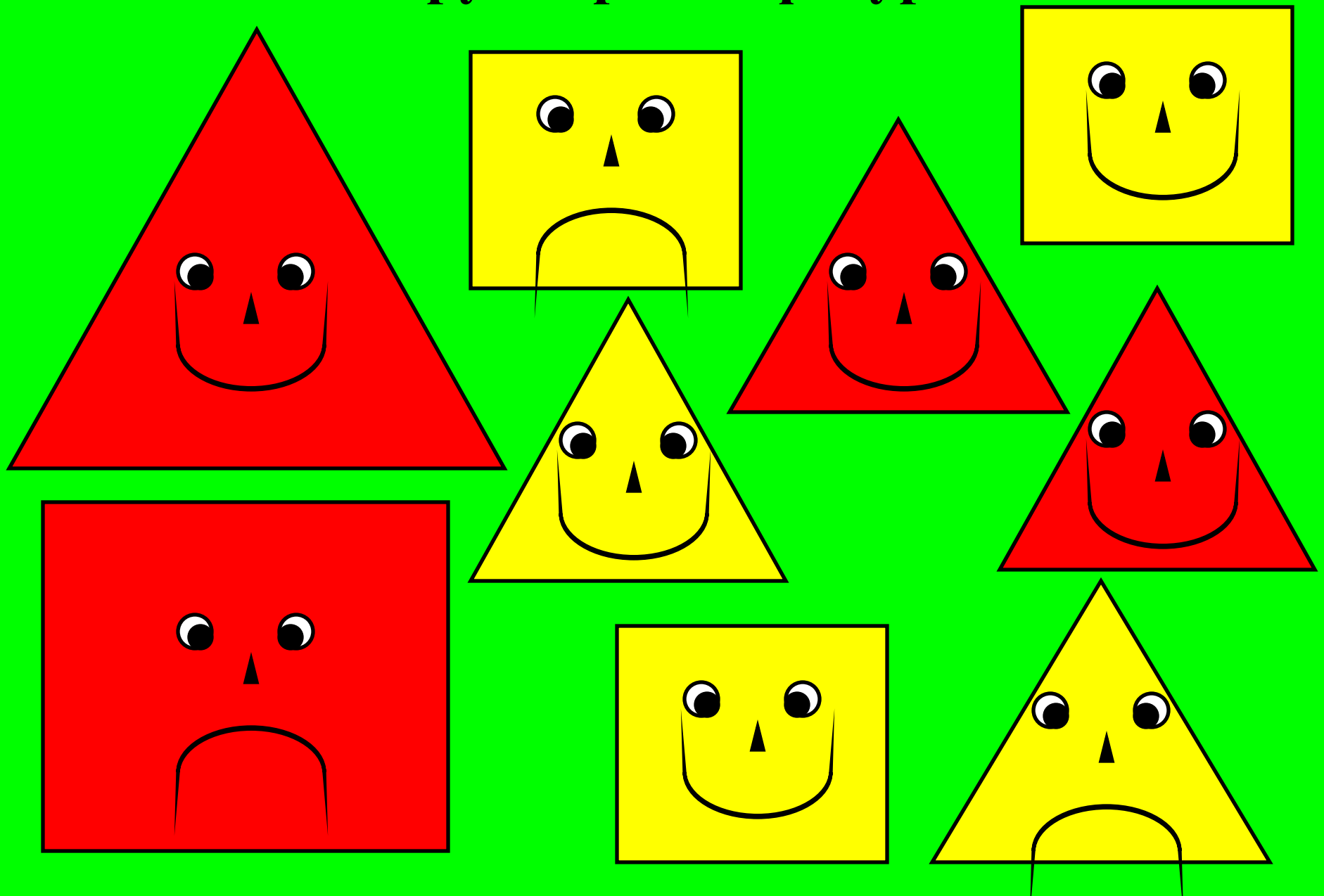

1 вариант

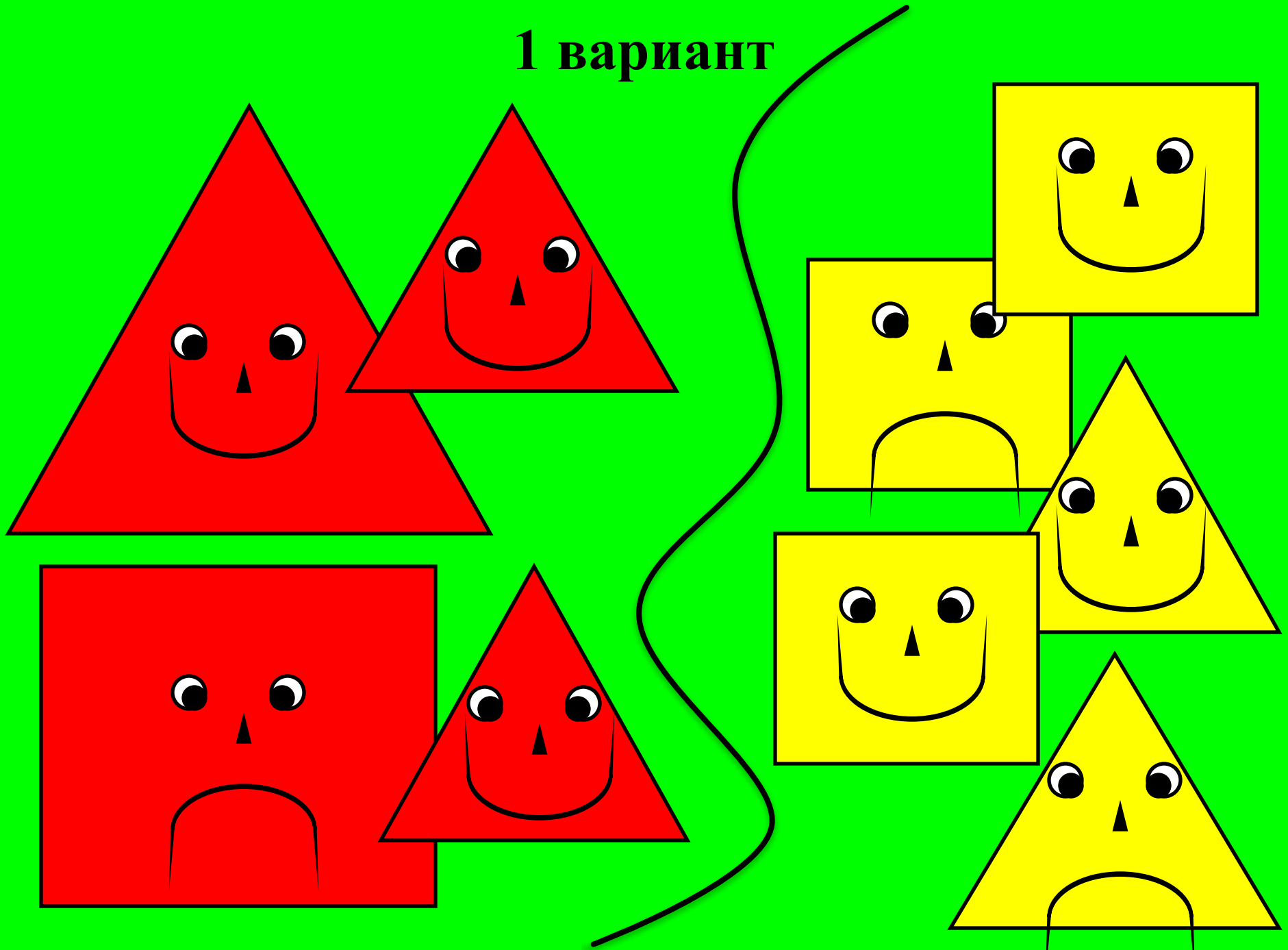

2 вариант

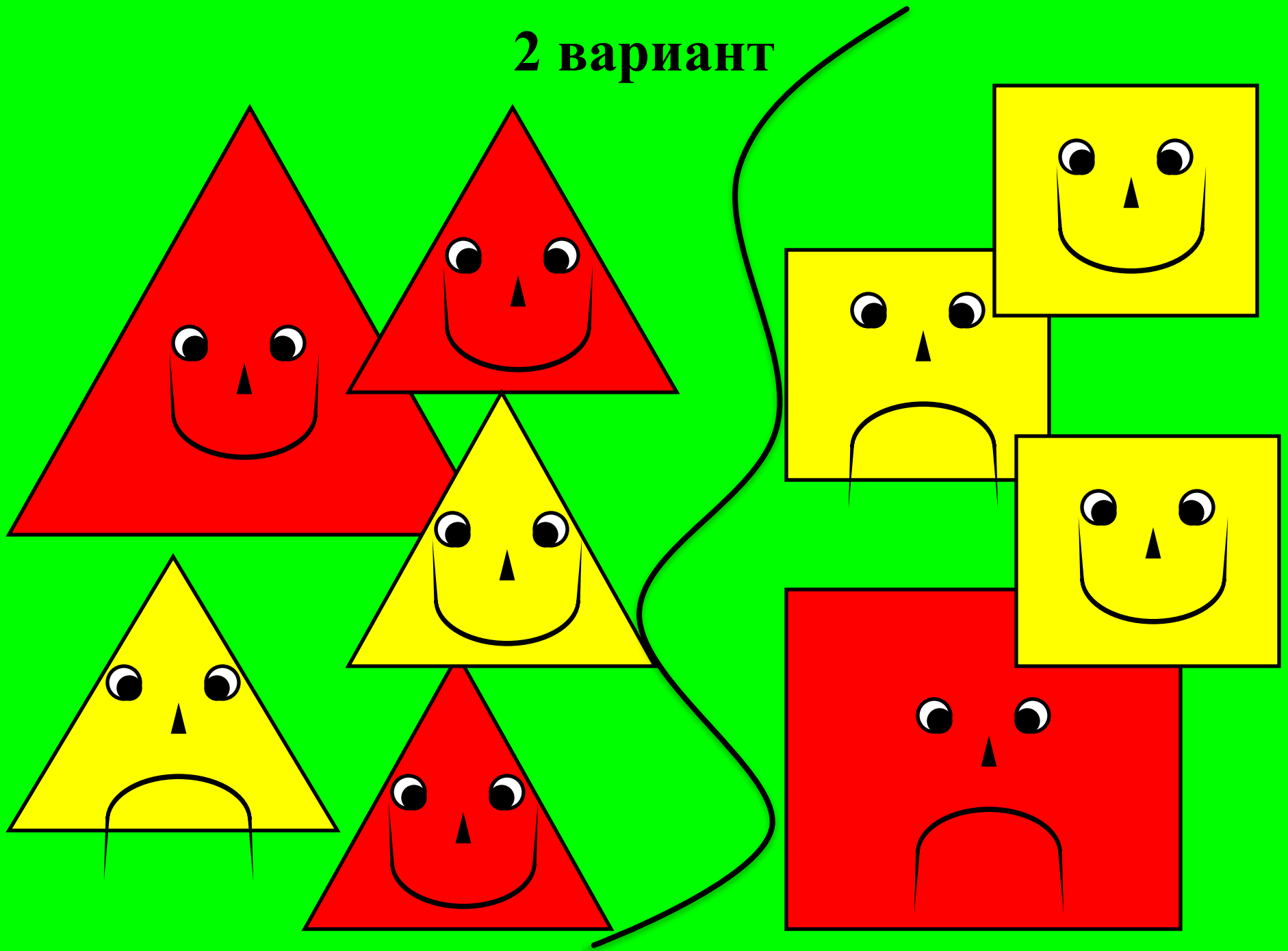

3 вариант

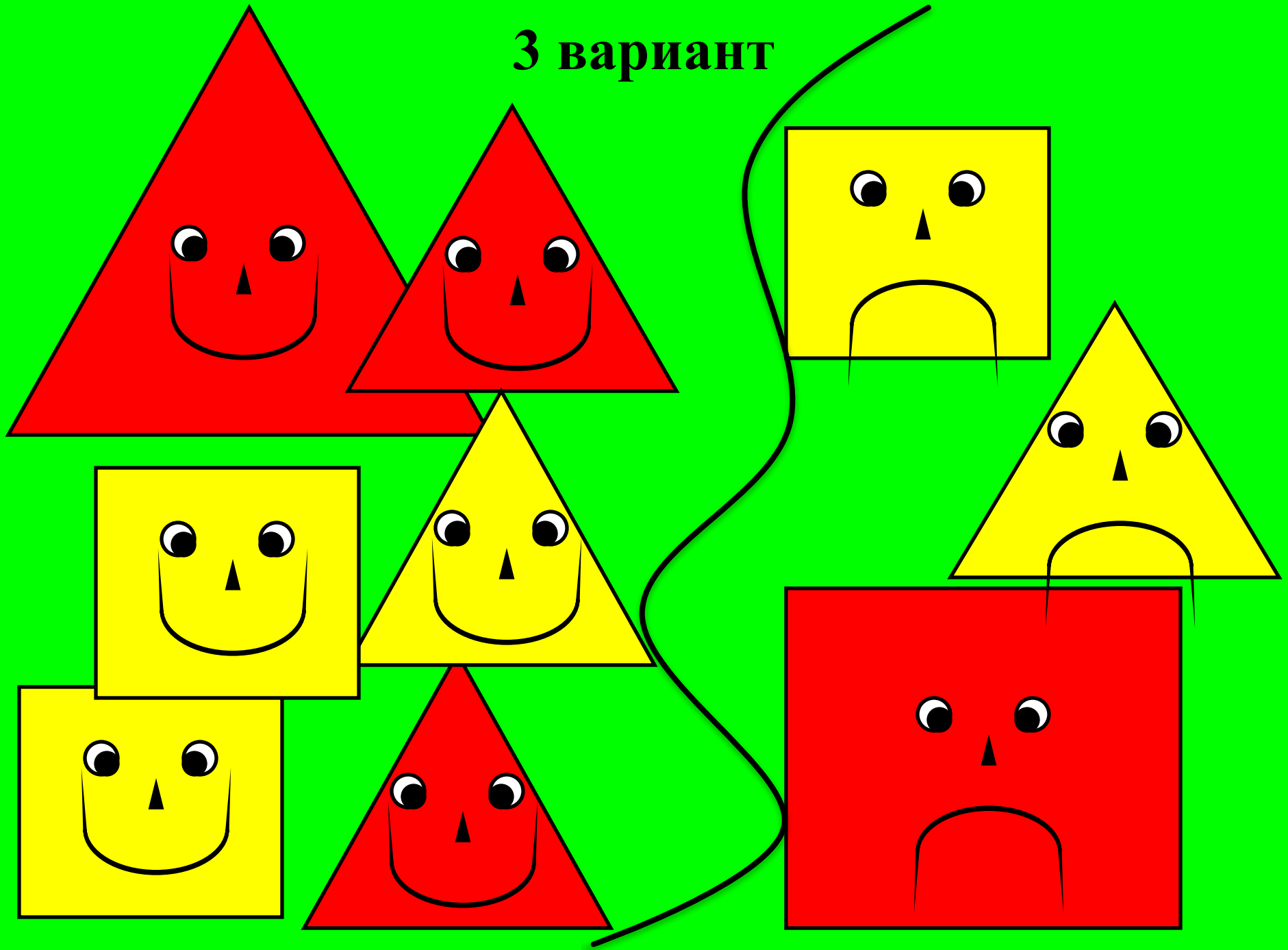

4 вариант

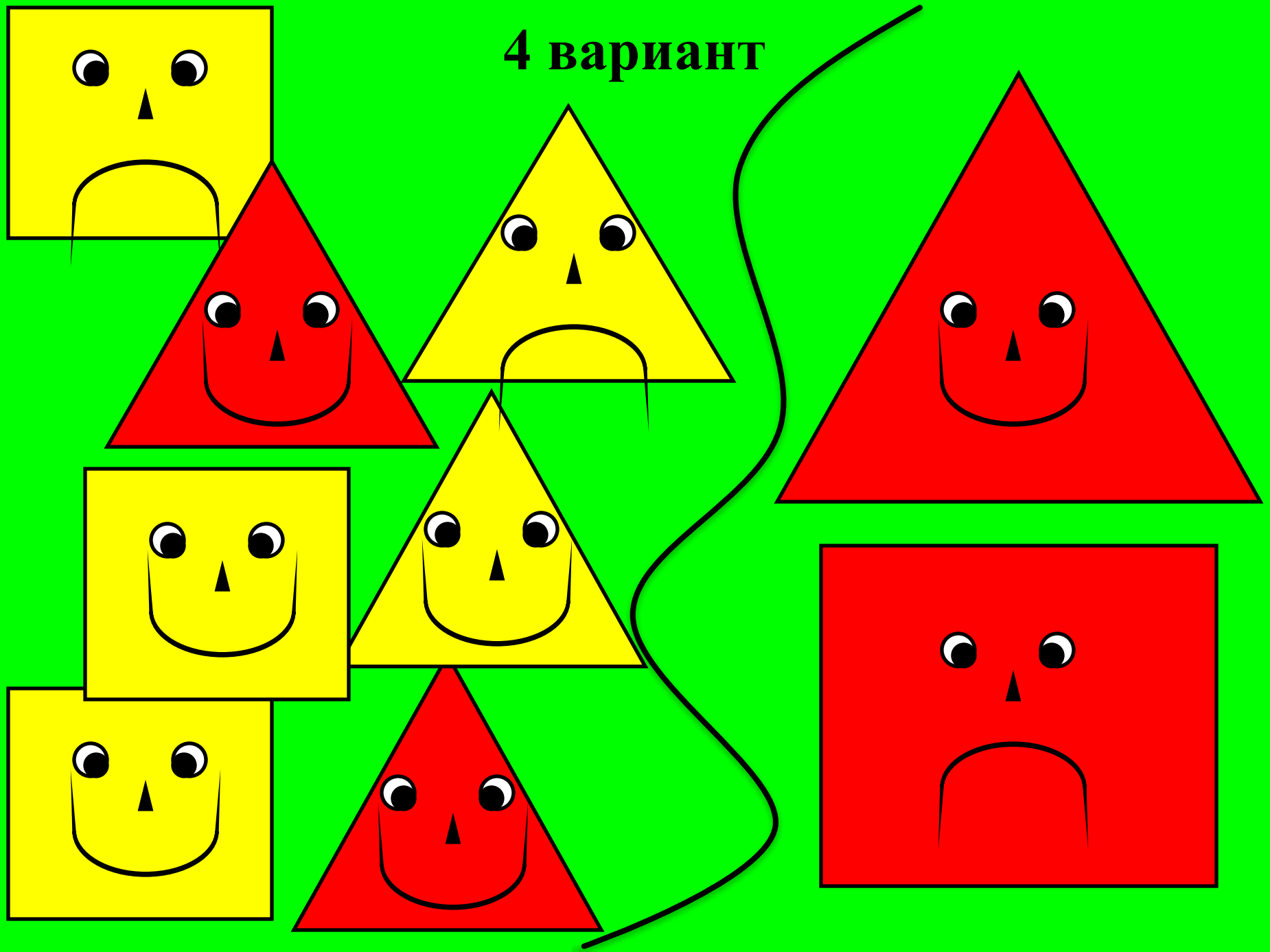

Сосчитайте, сколько здесь прямоугольников?

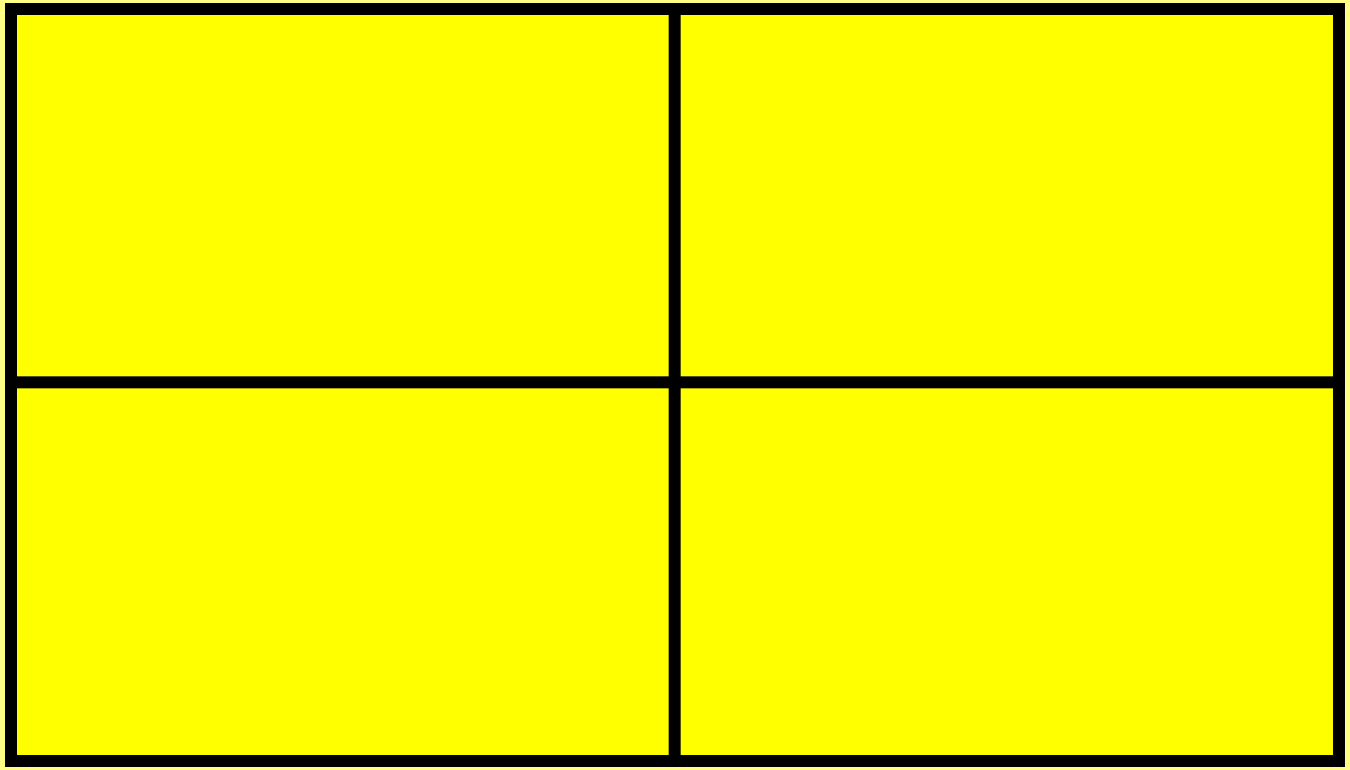

Считаем вместе

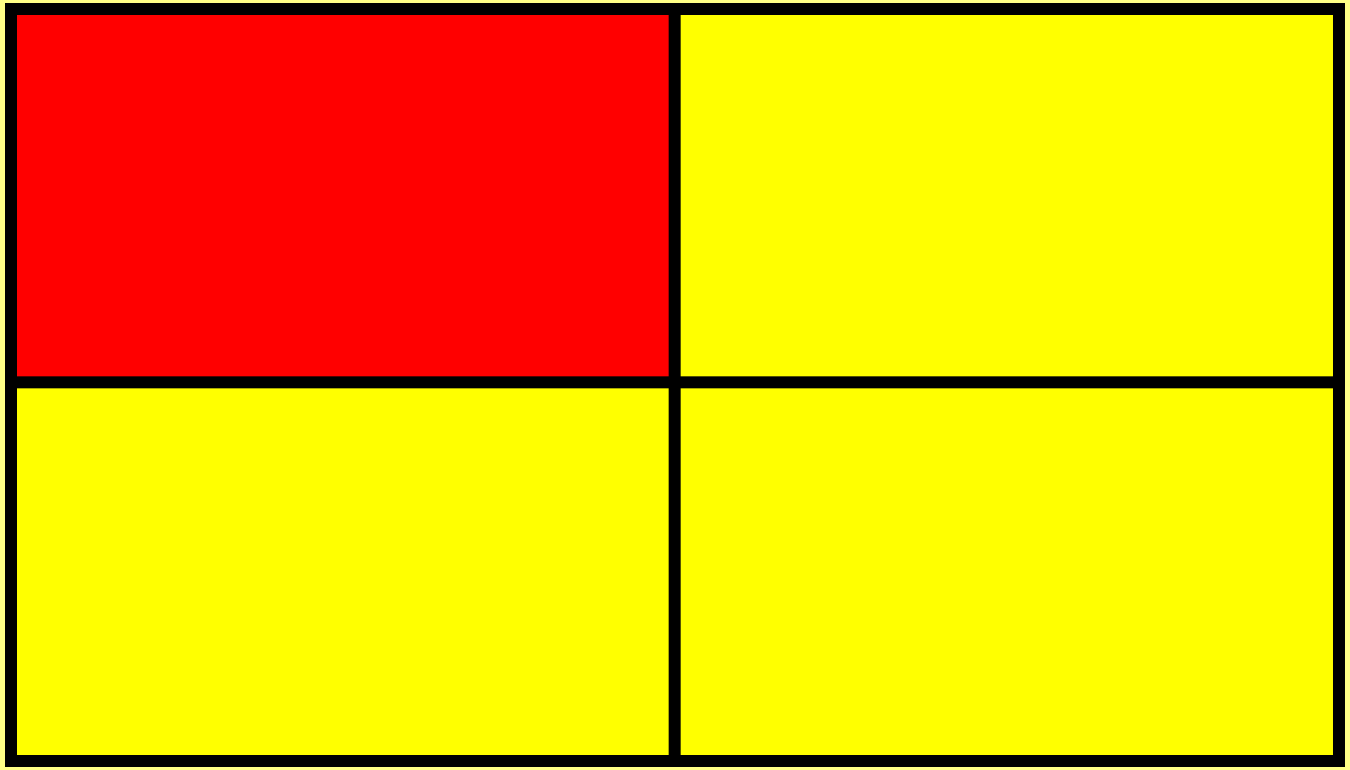

Считаем вместе

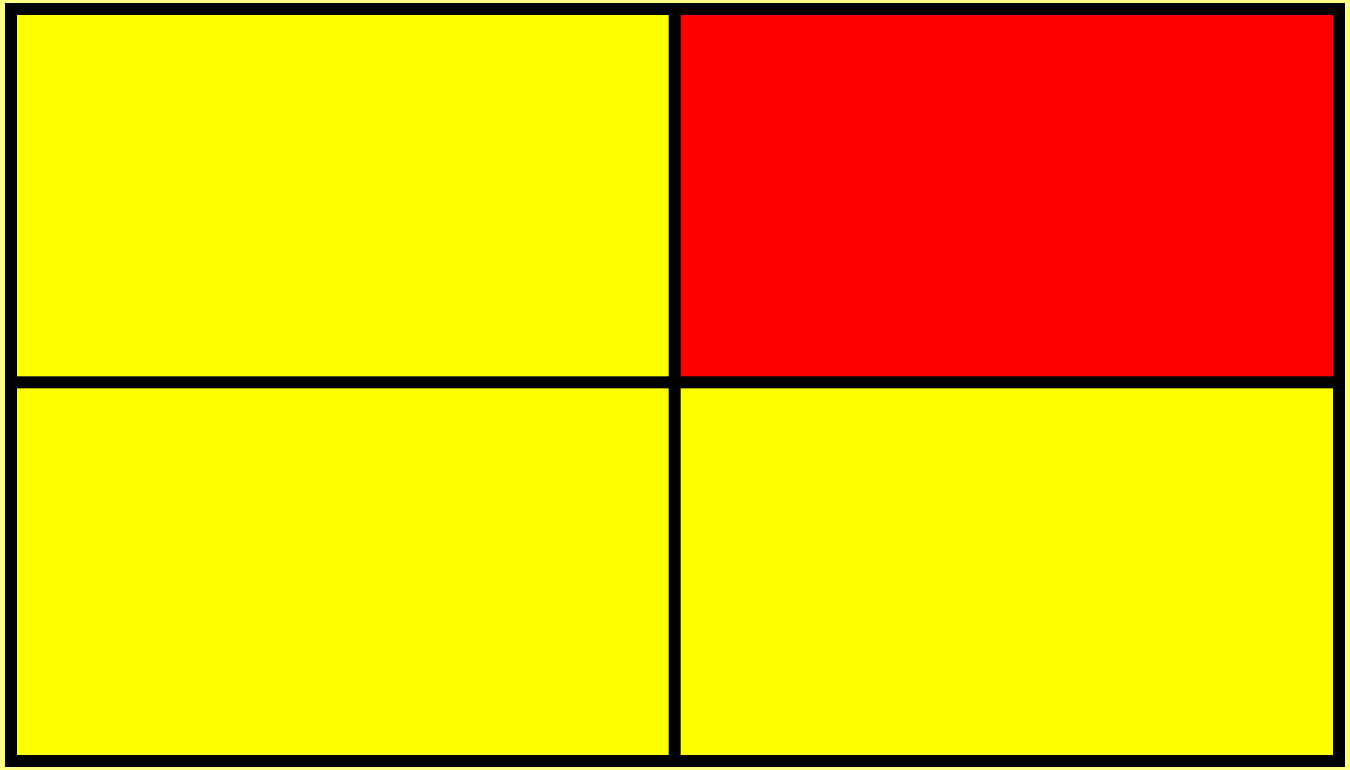

Считаем вместе

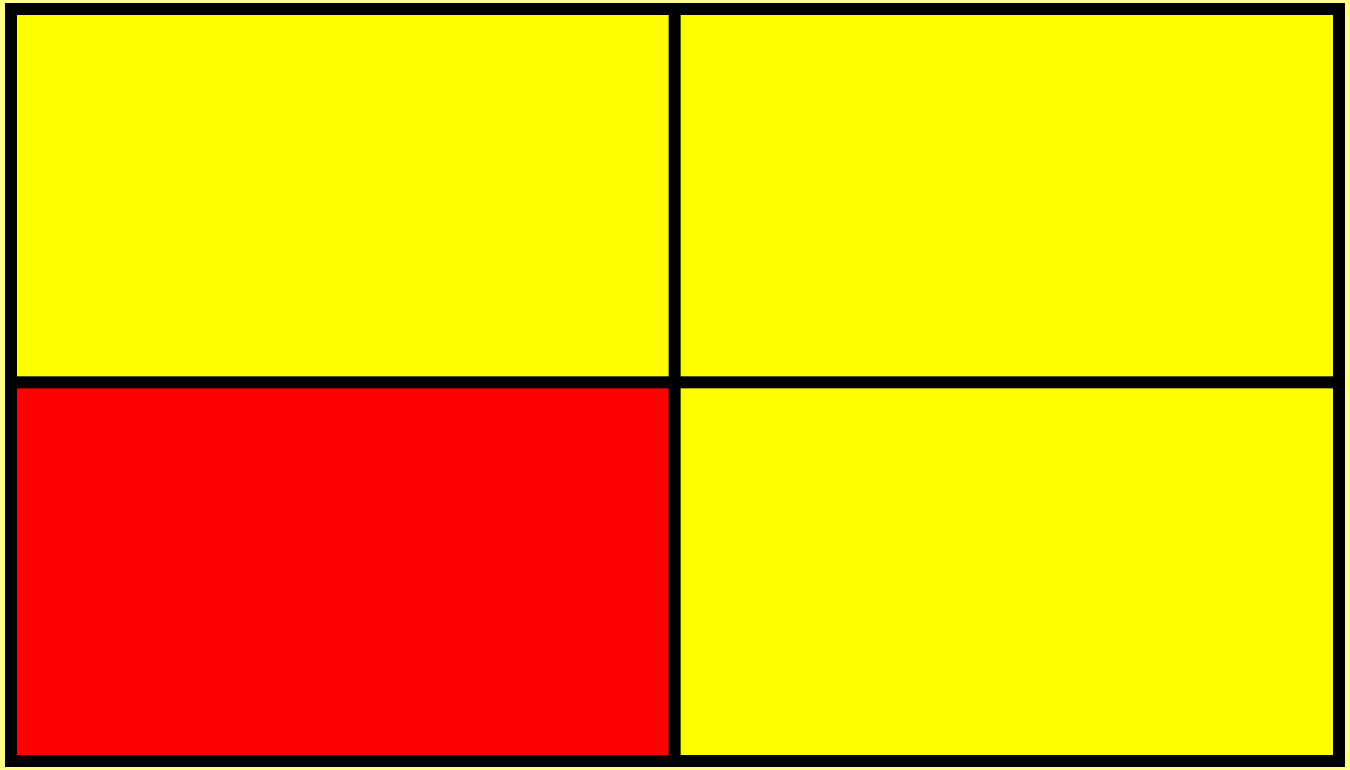

Считаем вместе

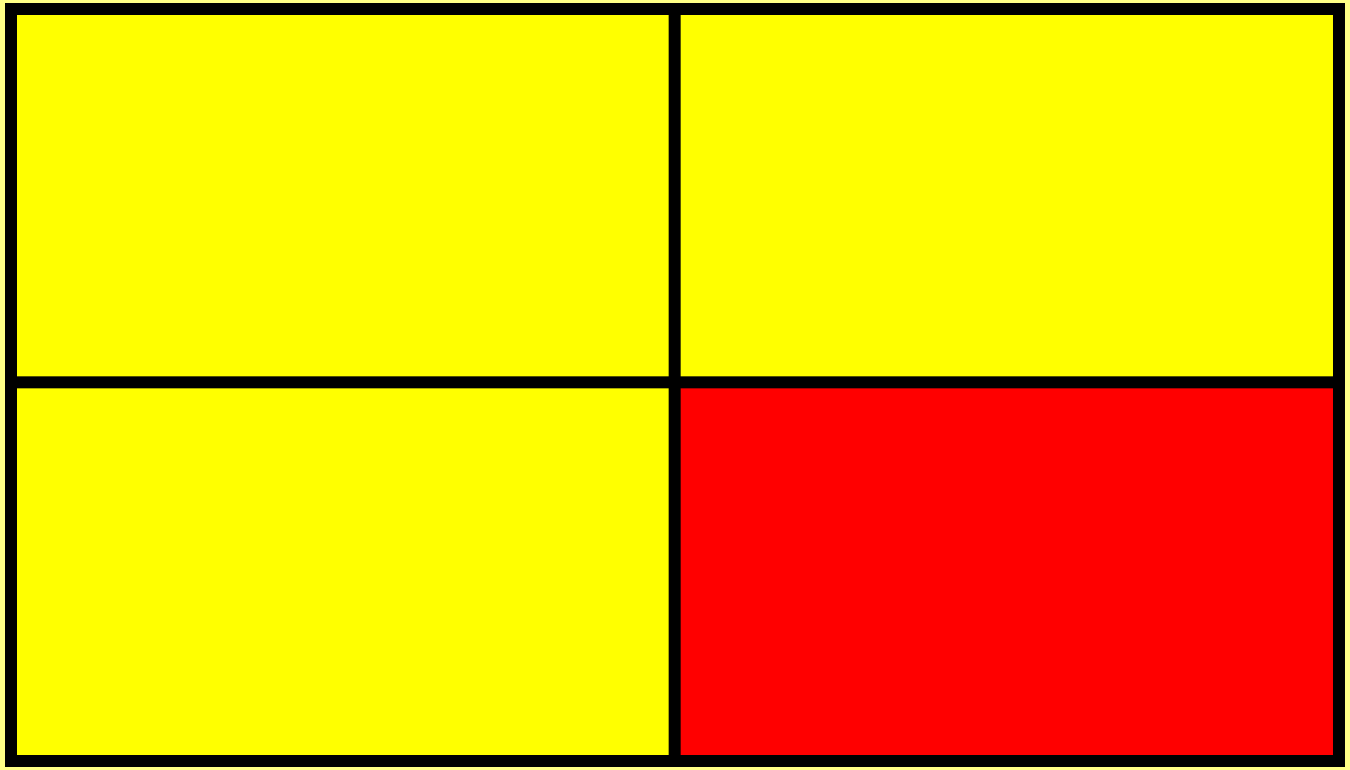

Считаем вместе

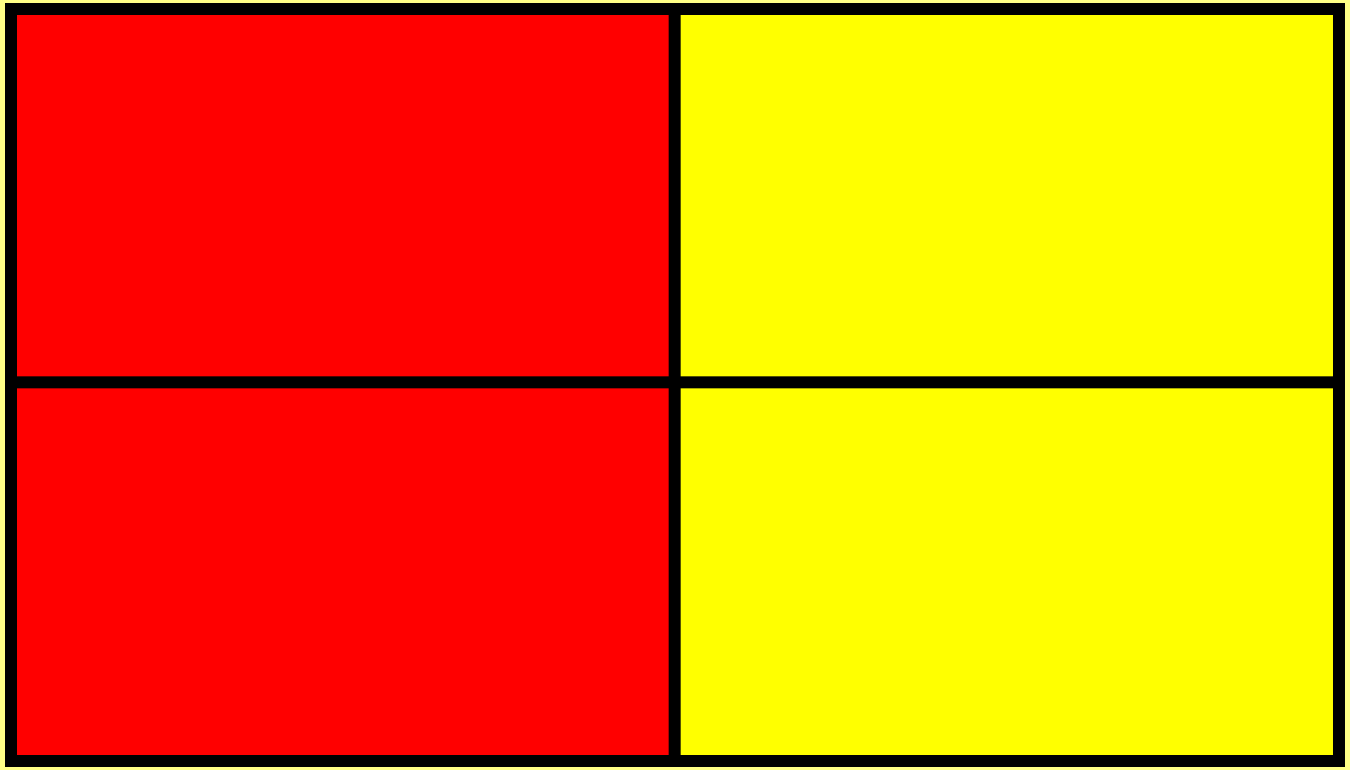

Считаем вместе

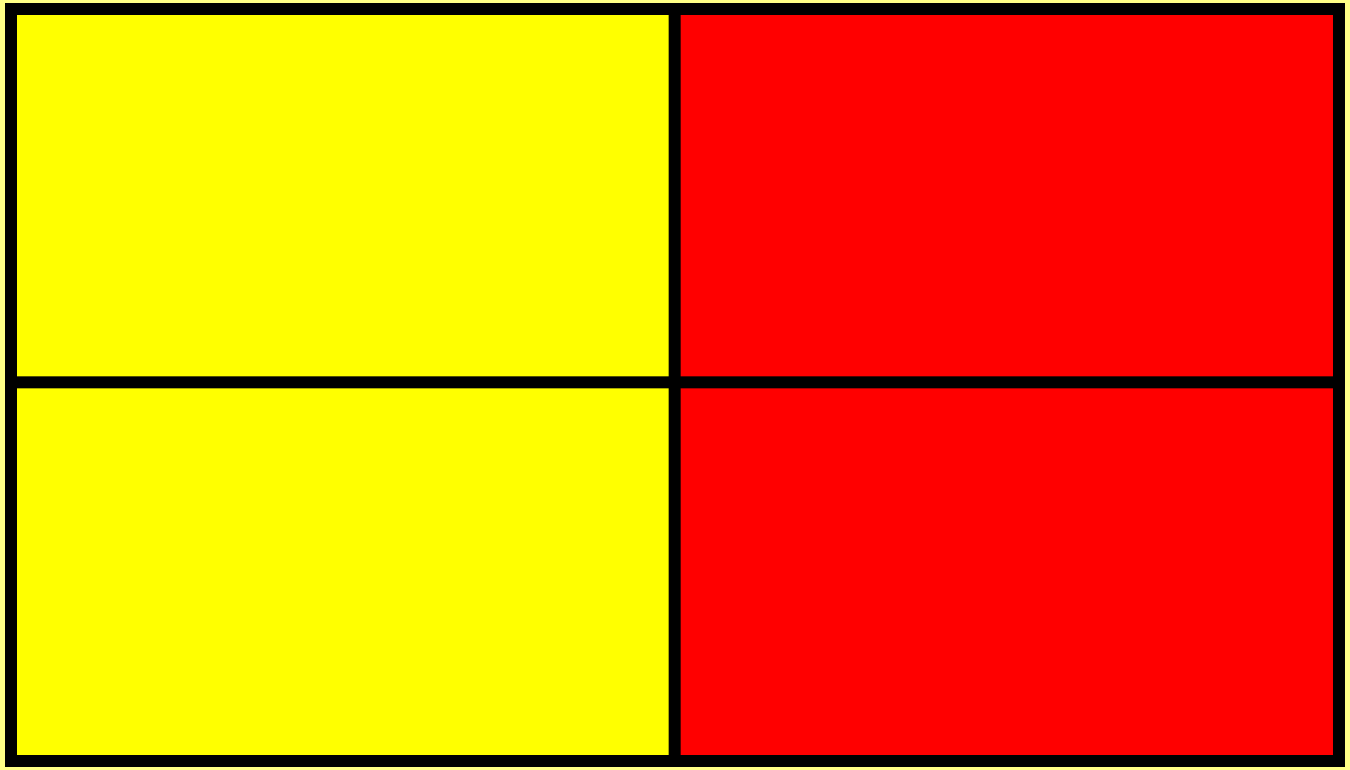

Считаем вместе

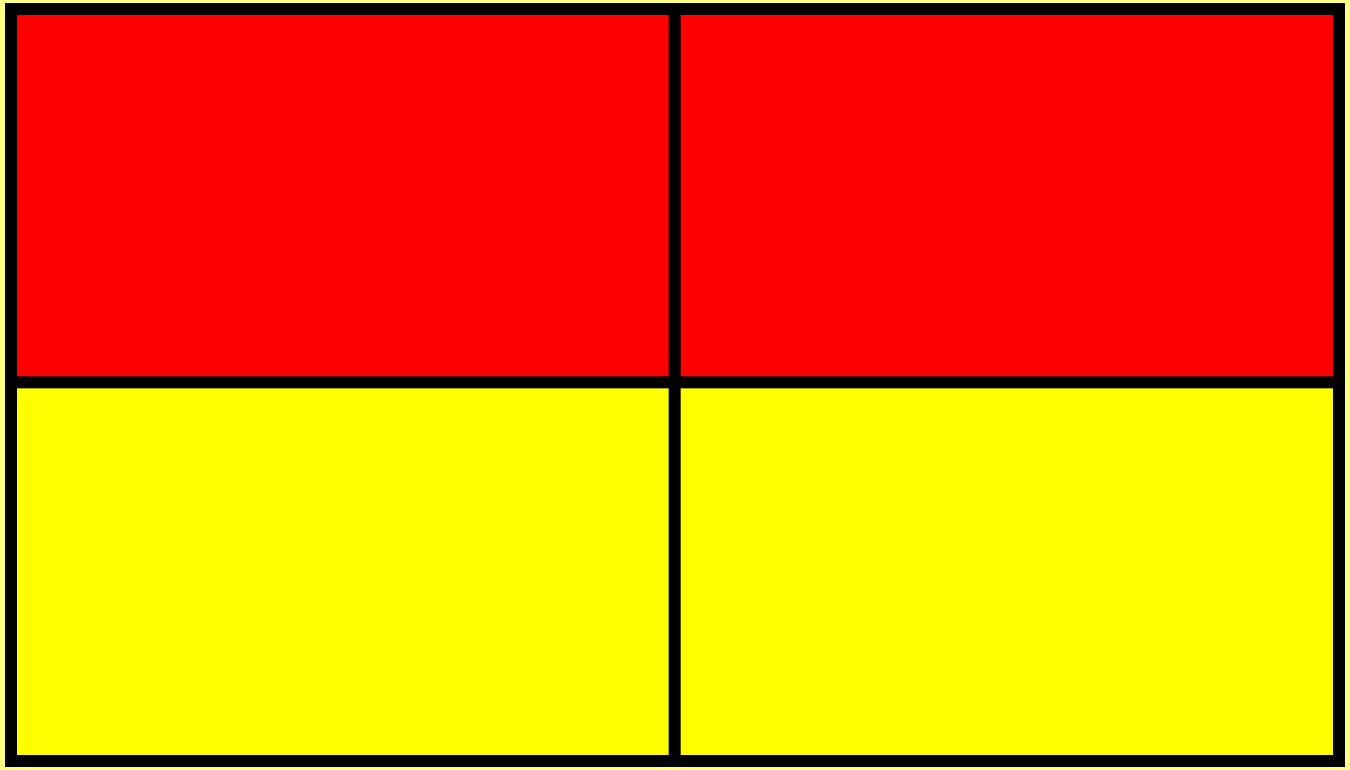

Считаем вместе

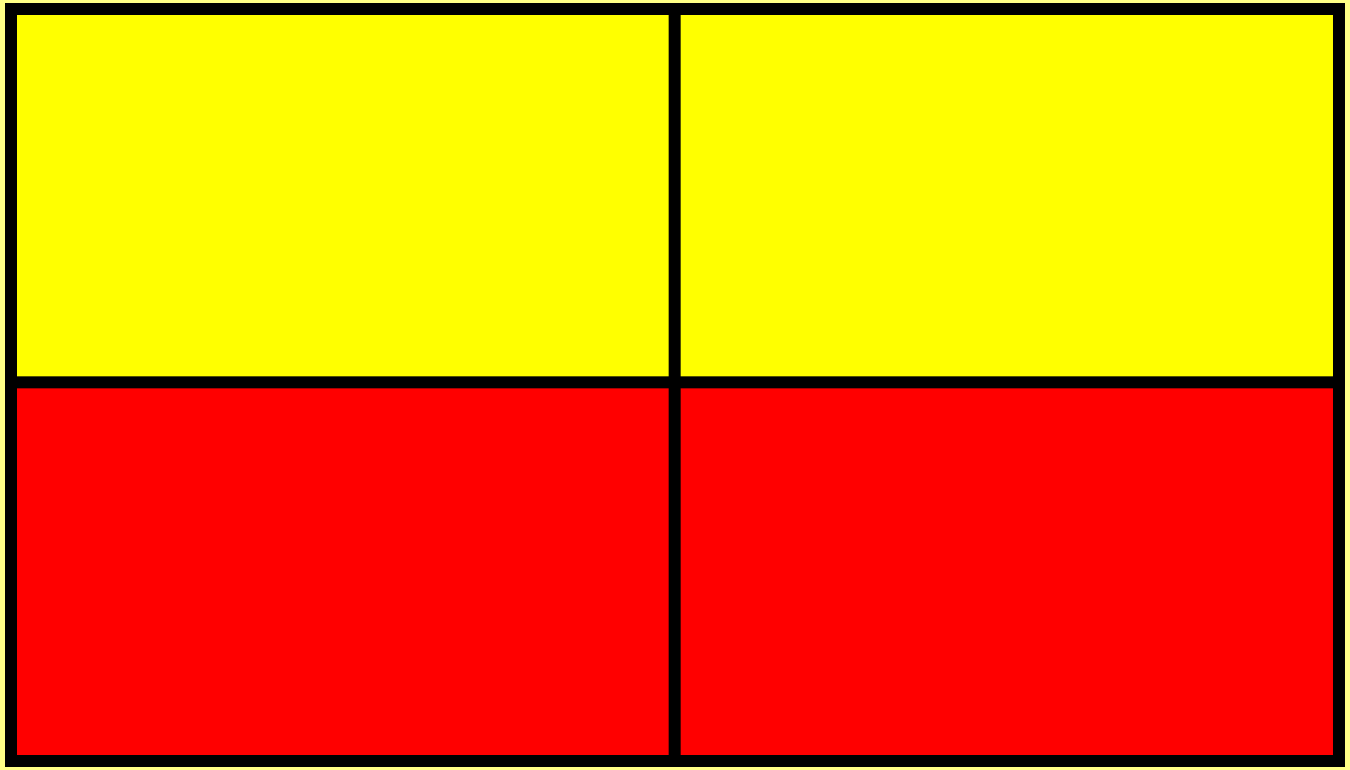

Считаем вместе

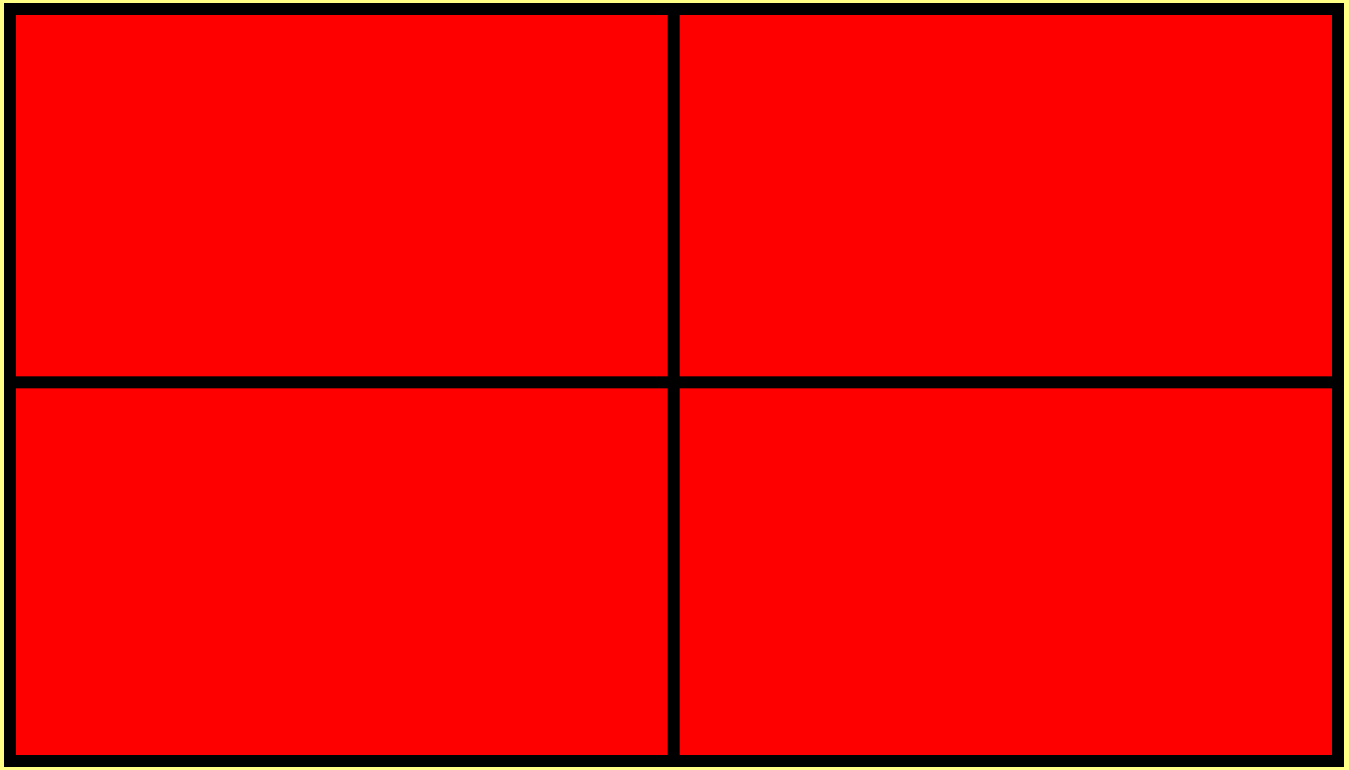

Правильно!

Всего 9 прямоугольников

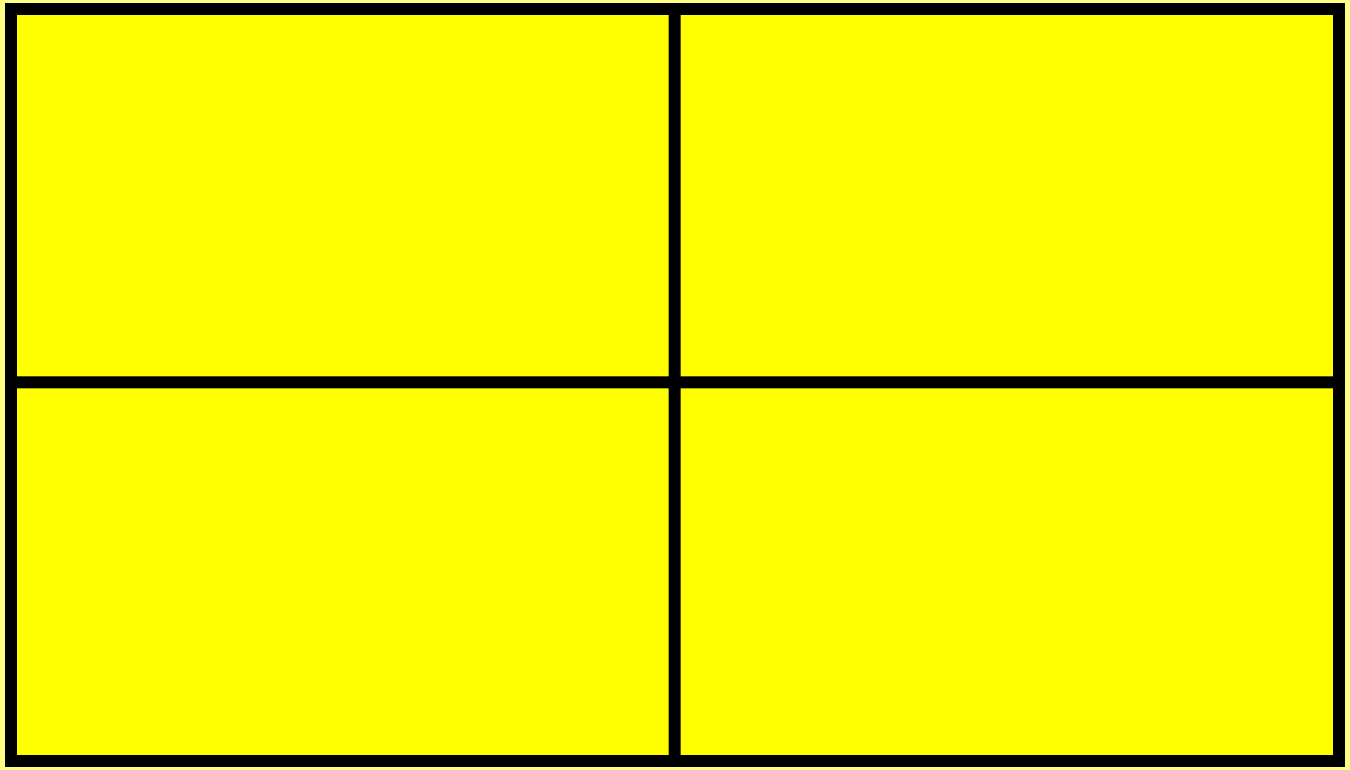

Логическая задача

Катя, Лена и Света ходят в музыкальную школу. Катя играет не на скрипке и не на гитаре, а Лена играет не на скрипке и не на трубе. На чем играет каждая девочка?

Решение.

	Гитара	Труба	Скрипка
Лена			
Катя			
Света			

Проверь себя:

	Гитара	Труба	Скрипка
Лена	-	+	-
Катя	+	-	-
Света	-	-	+

Найди на лесной полянке ежей и раскрась их карандашом.

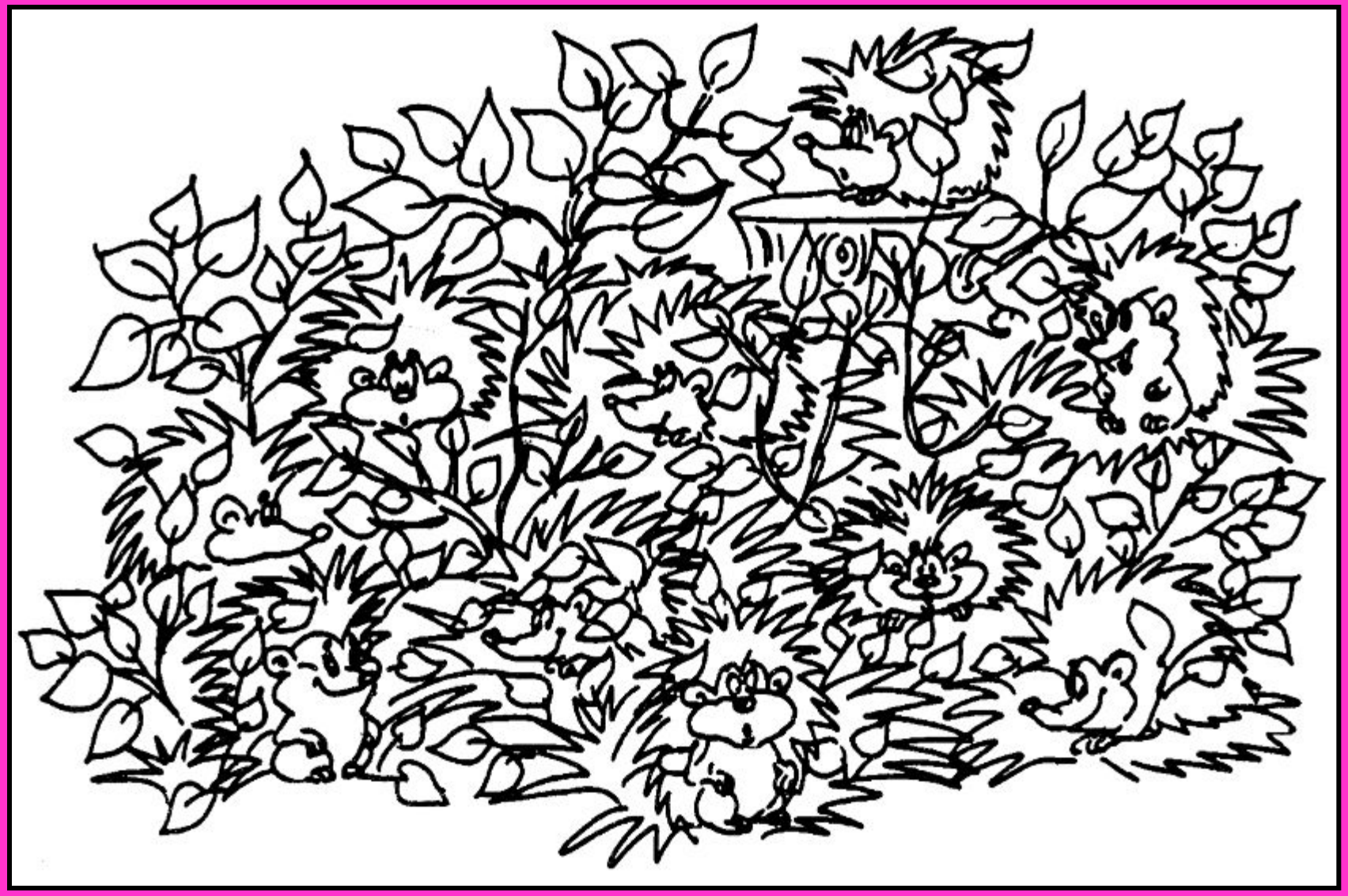

Учись рассуждать:

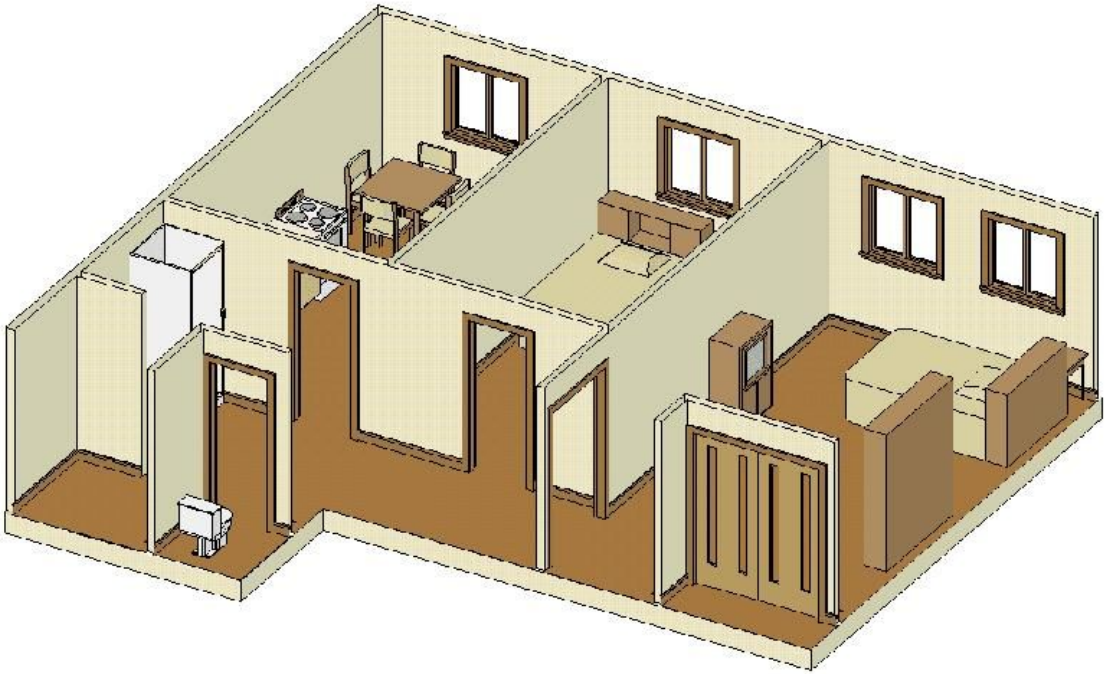

В квартире было четыре комнаты. Из одной комнаты сделали две. Сколько комнат стало в квартире?

а) ЧЕТЫРЕ

б) ШЕСТЬ

в) ПЯТЬ

г) СЕМЬ

Проверь себя:

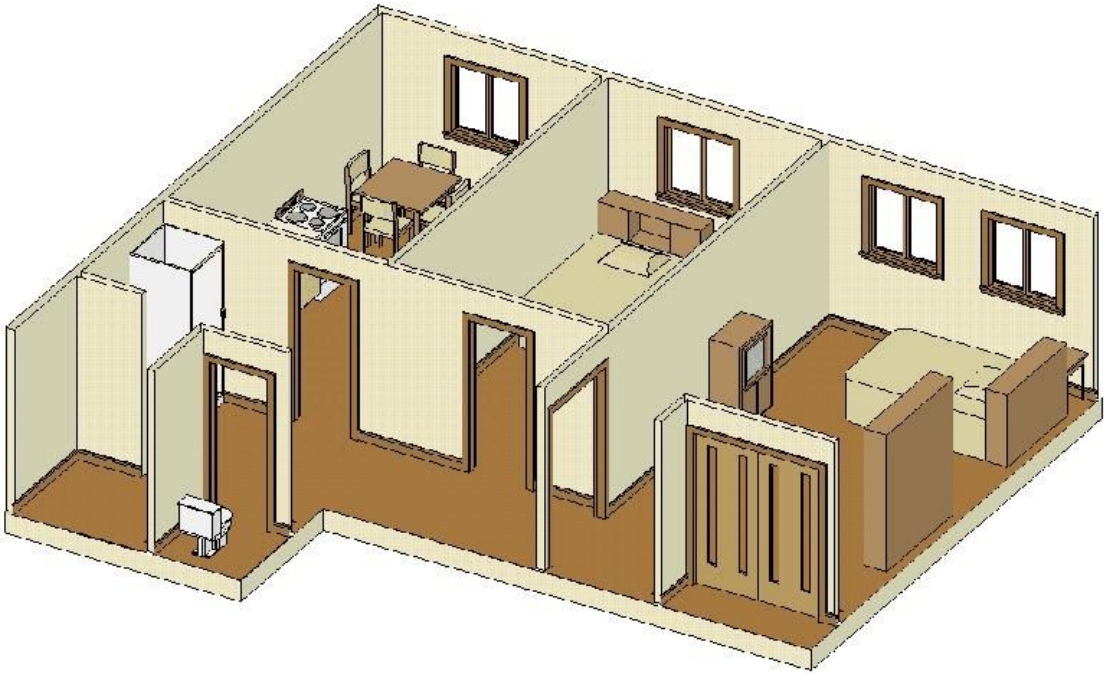

В квартире было четыре комнаты. Из одной комнаты сделали две. Сколько комнат стало в квартире?

в) ПЯТЬ