17 декабря.

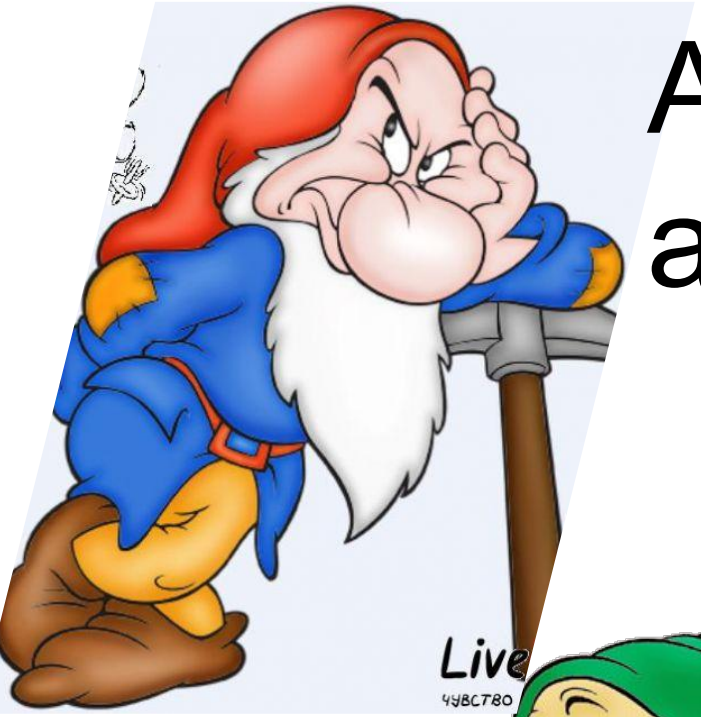

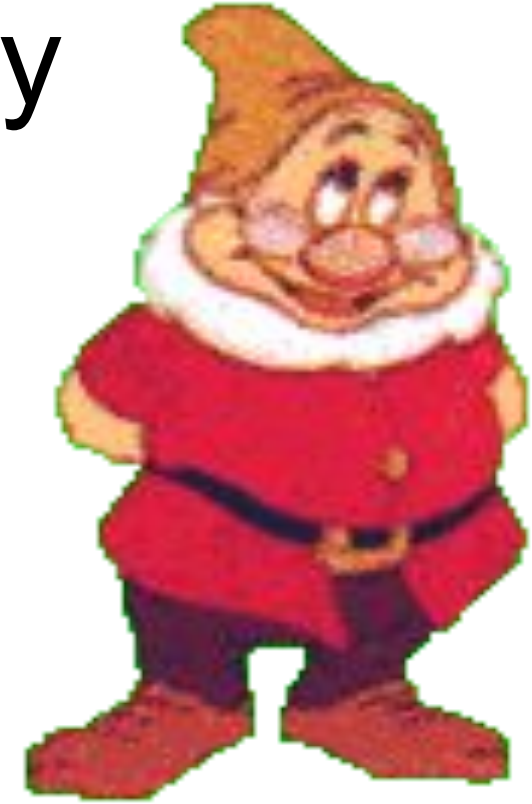

А О У

а о у

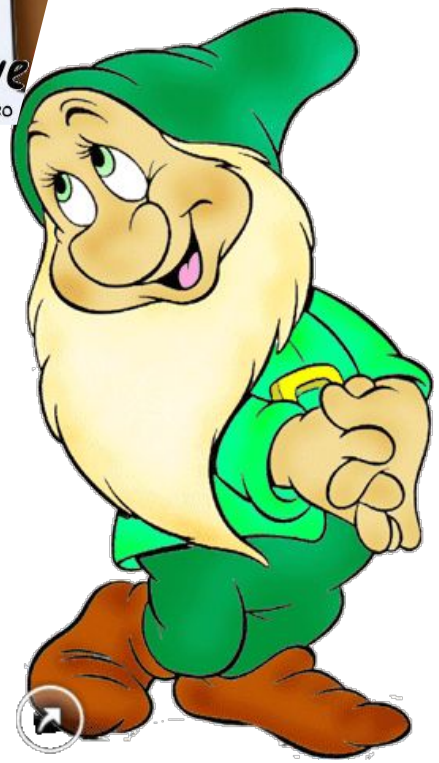

Я Ёё Ю

я ю

Ээ

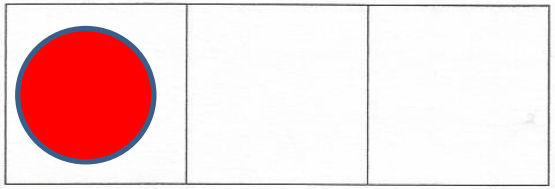

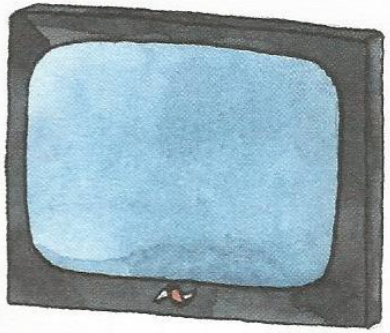

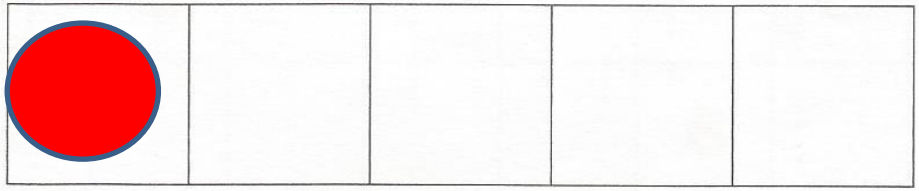

В словах *эскимо* и *каноэ* назови звуки по порядку и определи коли

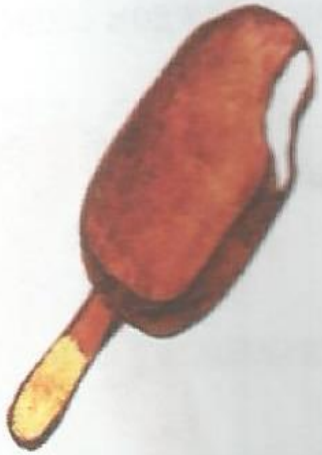

Э О

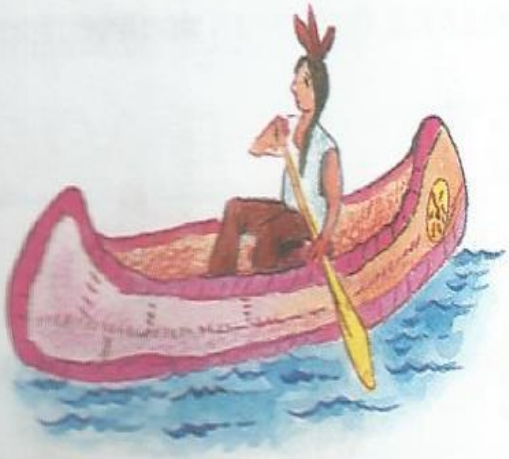

а ОЭ

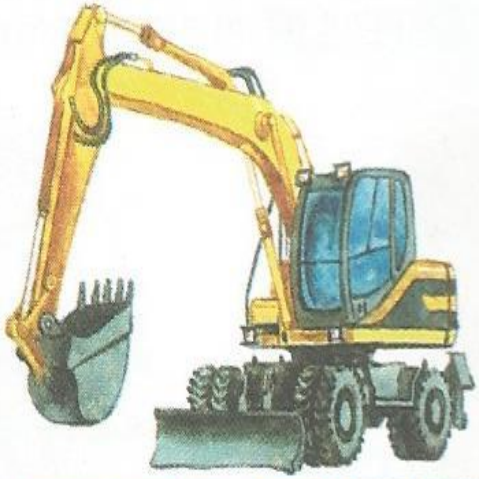

Э

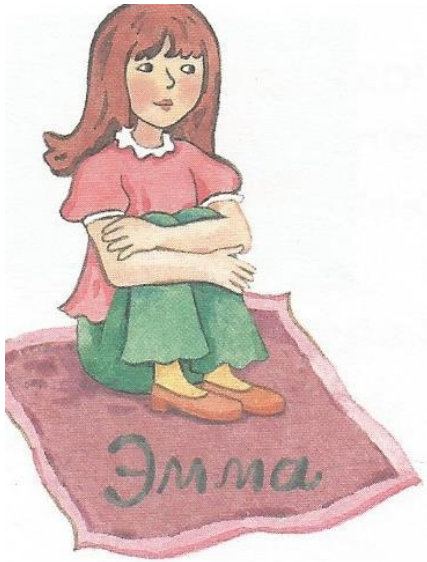

э			а

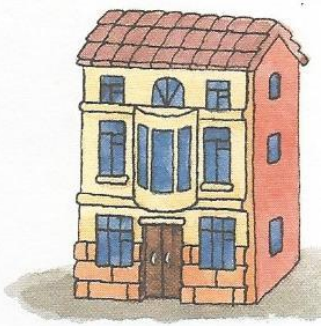

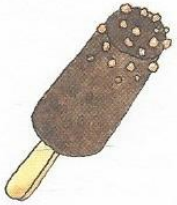

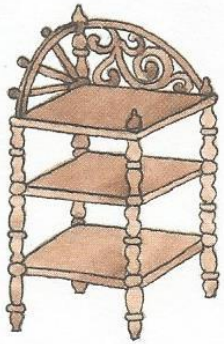

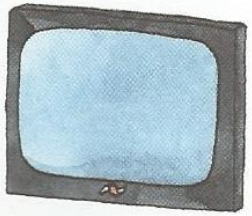

			э		а		
		э			а		
	э					о	
э		а					а

кратко?

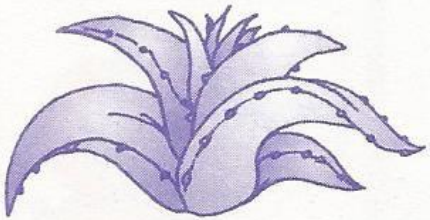

АЛОЭ

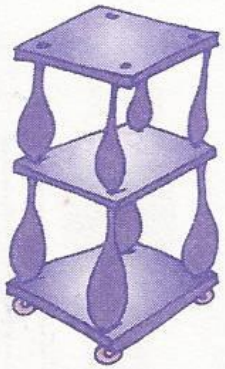

ЭТАЖЕРКА

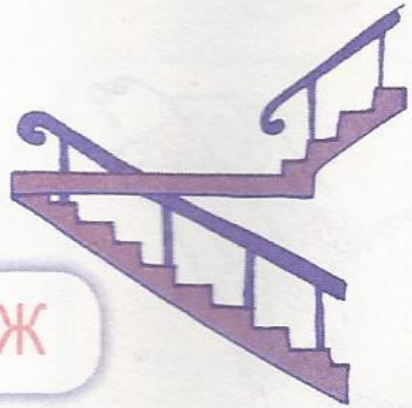

ЭТАЖ

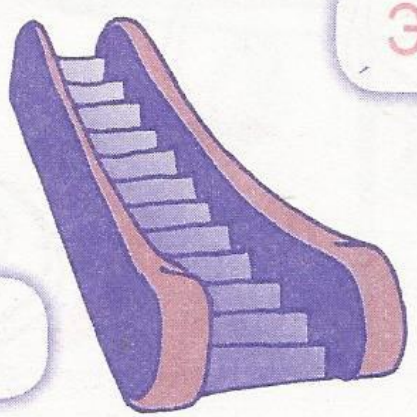

ЭСКАЛАТОР

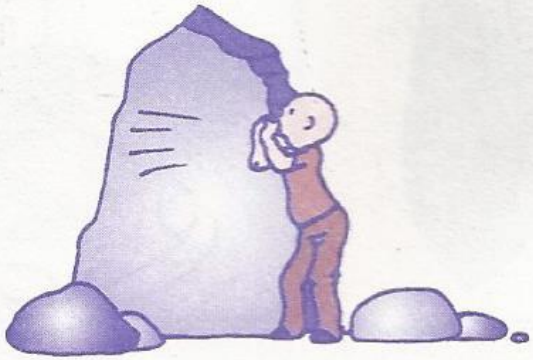

ЭХО

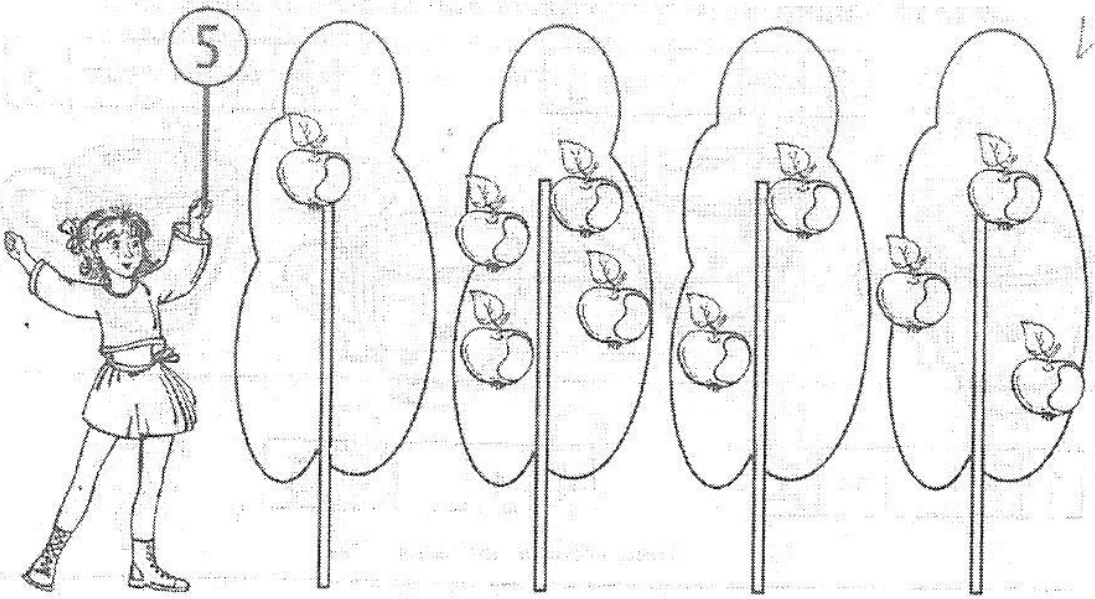

Дорисуй на каждой яблоне столько яблок, чтобы их количество соответствовало цифре, которую держит девочка.

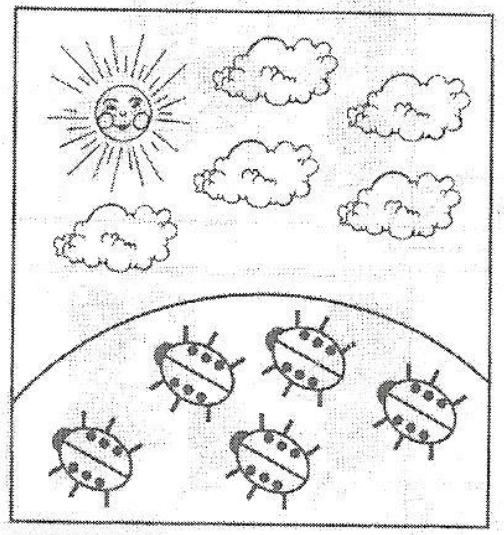

Дорисуй картинку справа так, чтобы она стала такой же, как и картинка слева. Сколько и чего ты дорисовал?

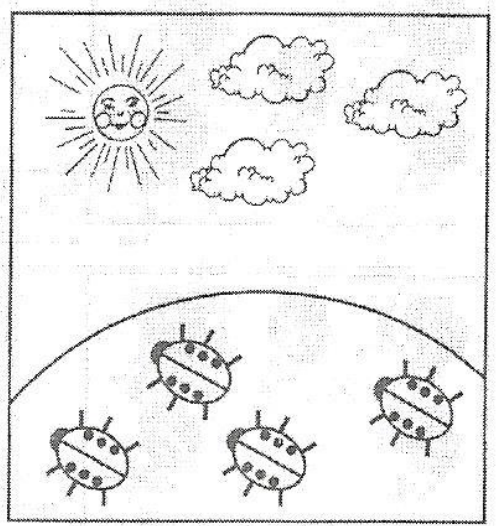

Дорисуй на каждой чашке столько кружков, чтобы их было по 5. Напиши, сколько ты дорисовал кружков на каждой чашке. Как получилось число 5?

3	+	2	=	5

2	+	3	=	5

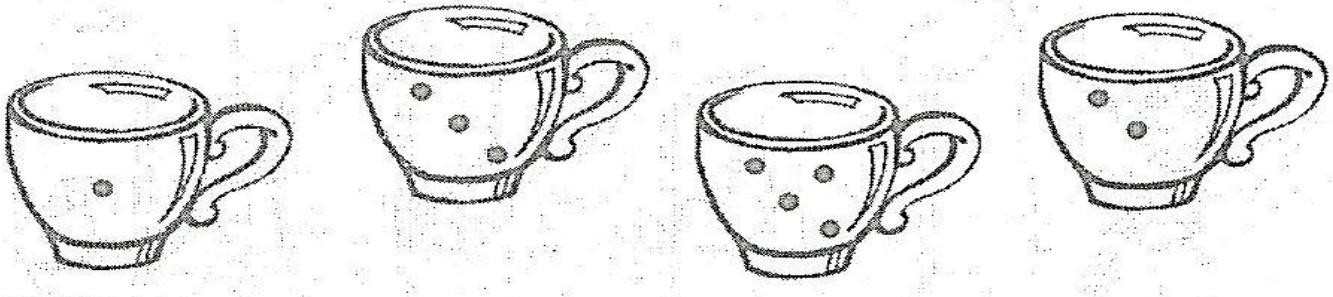

1	+	4	=	5

4	+	1	=	5

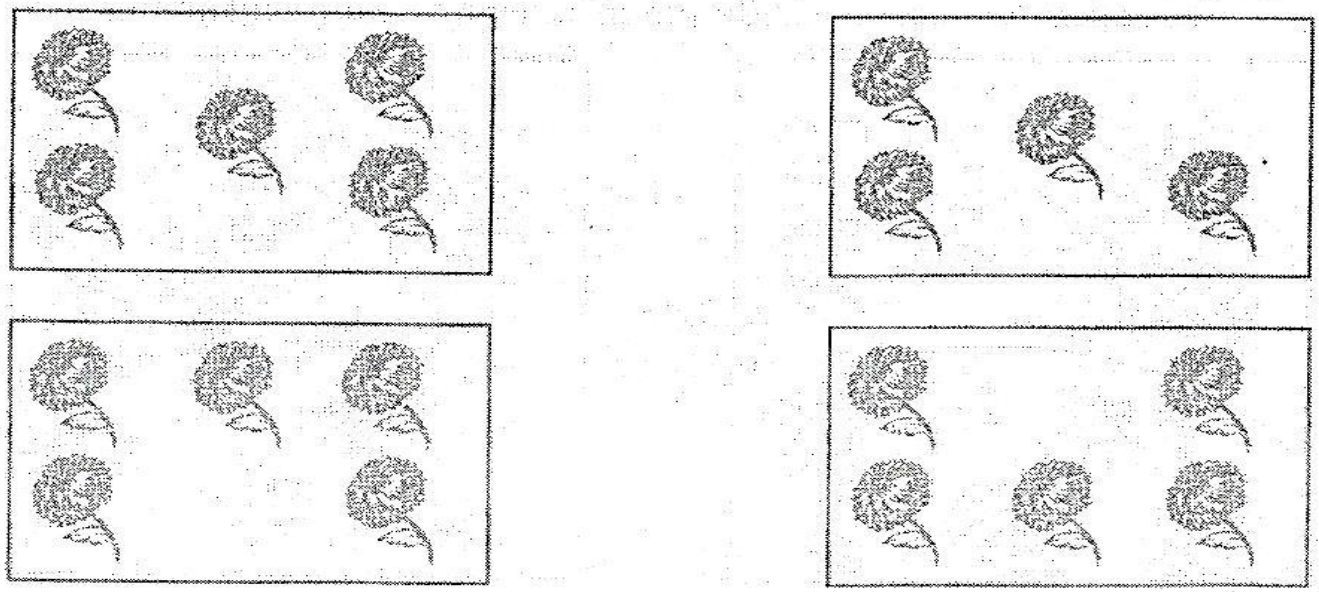

Логическая задача

Обведи лишнюю карточку. Почему ты обвел эту карточку?
(Потому что на ней четыре цветка, а на остальных пять.)

Прочитай записи. Что общего в этих записях?

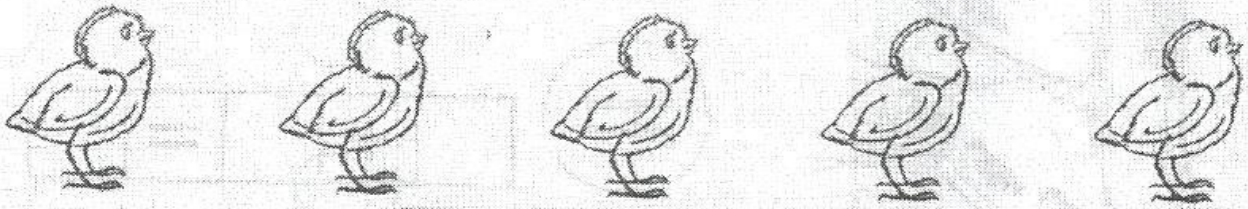

4	+	1	=	5

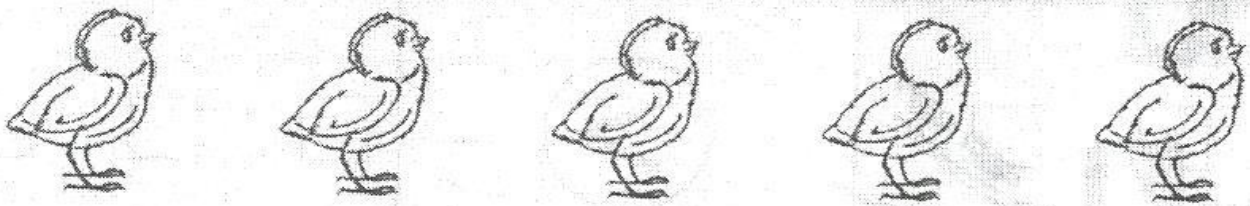

3	+	2	=	5

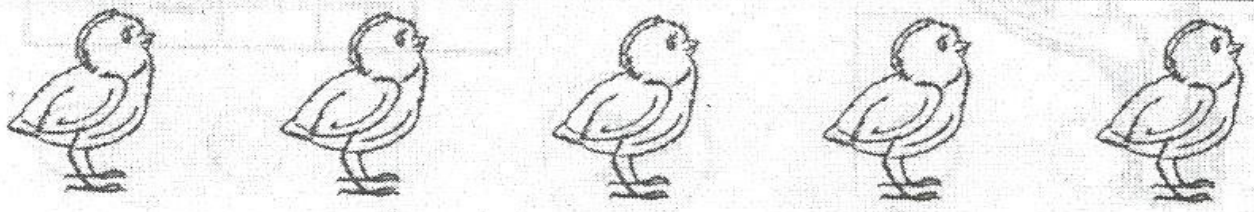

2	+	3	=	5

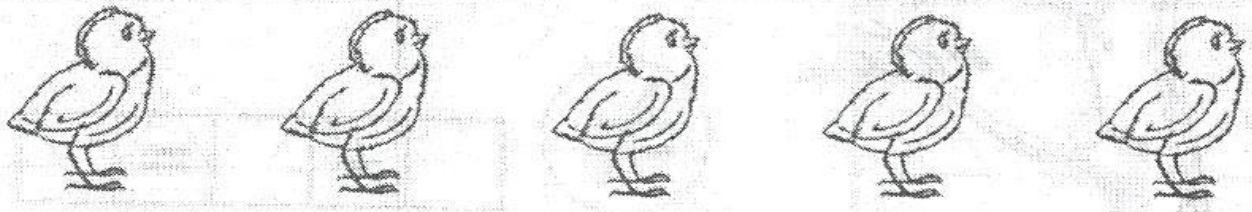

1	+	4	=	5

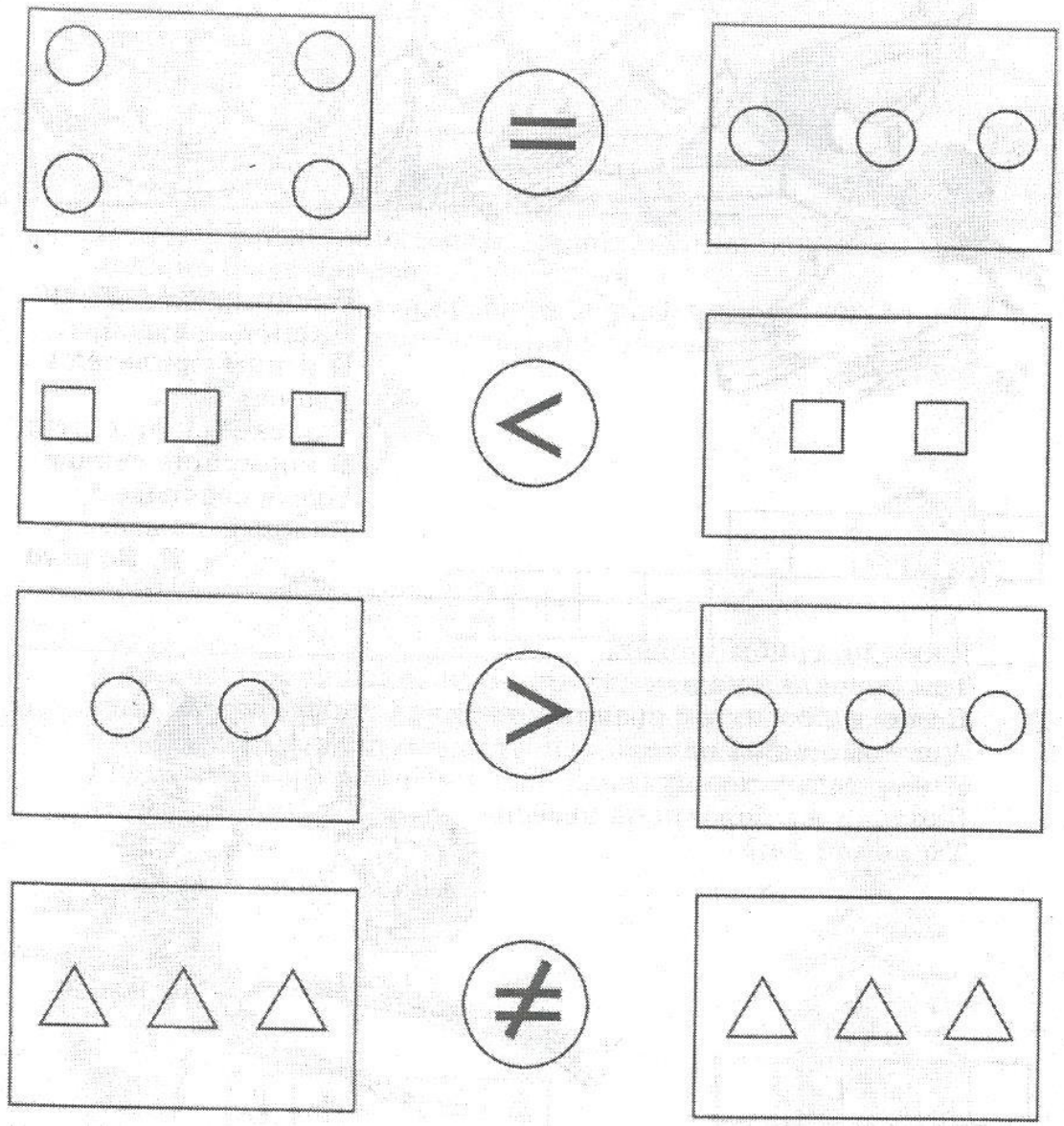

Дорисуй геометрические фигуры в прямоугольниках так, чтобы их количество соответствовало знаку между ними. Прочитай записи.