Приключения жителей Цветочного городка 2

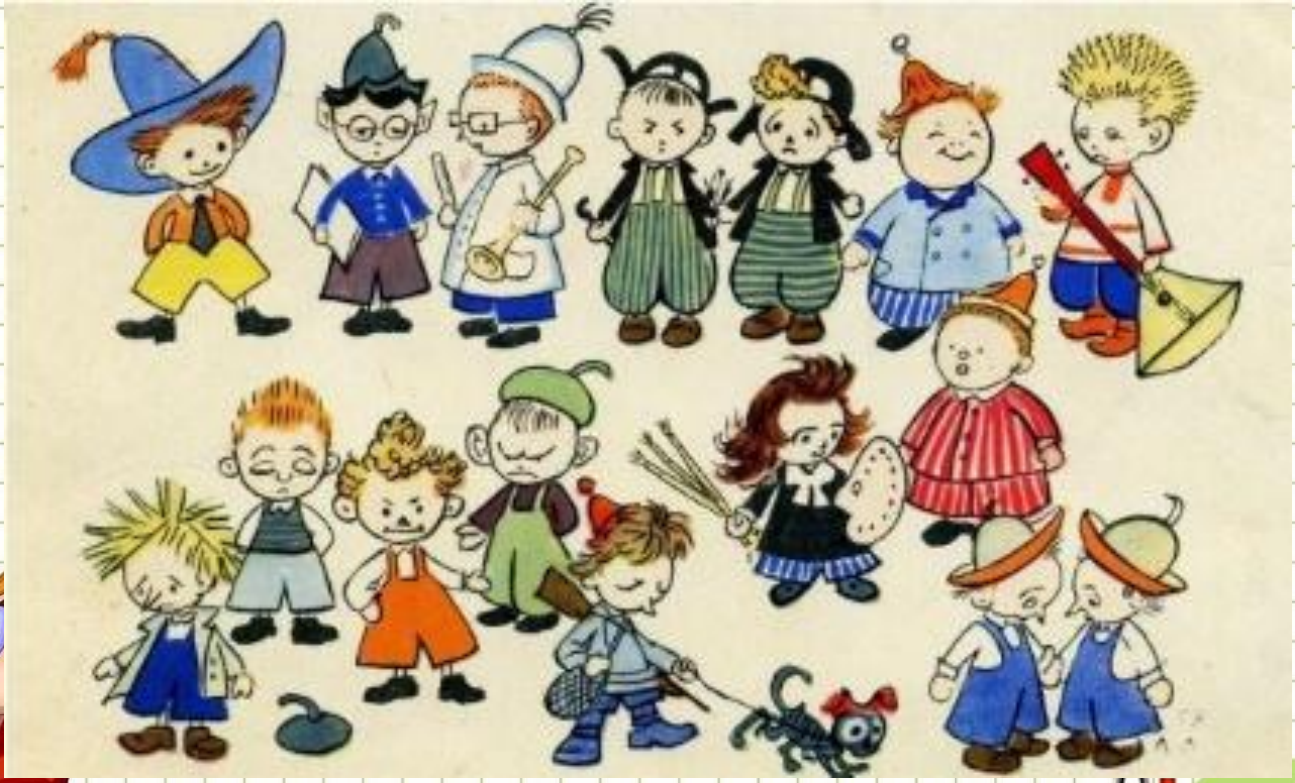

Тюбик гостил в деревне неделю и два дня. Сколько всего дней гостил Тюбик в деревне?

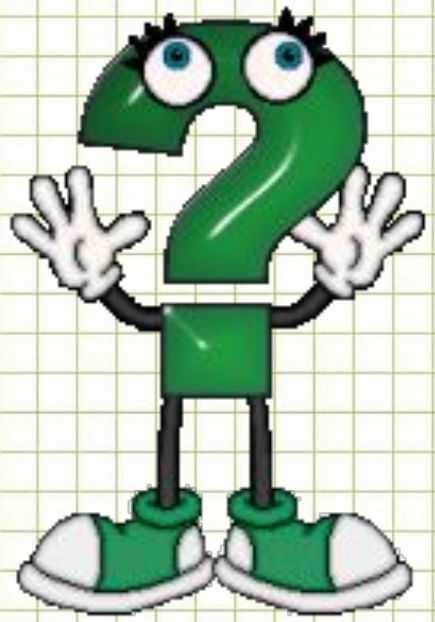

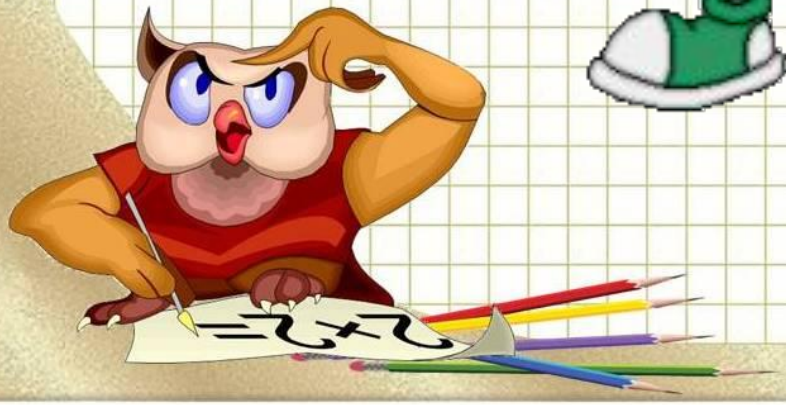

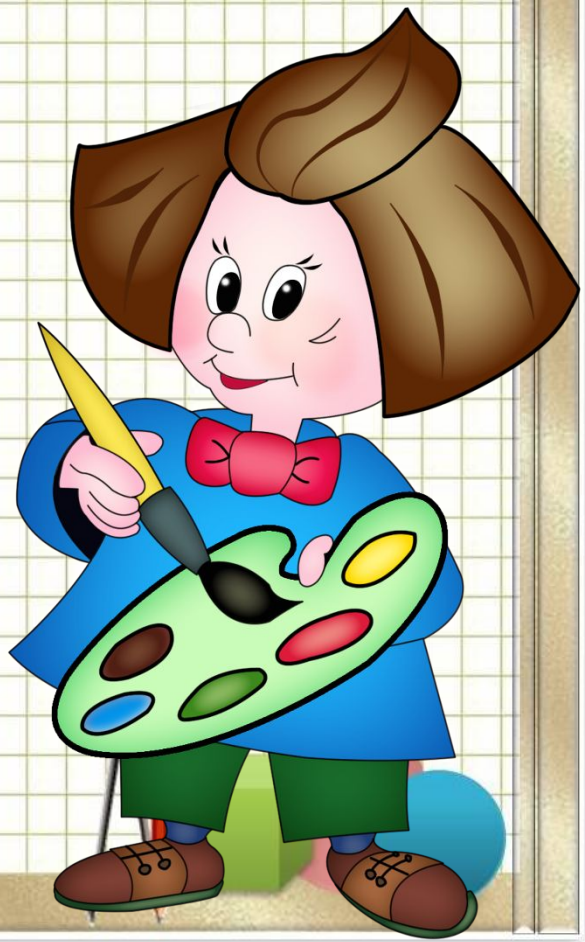

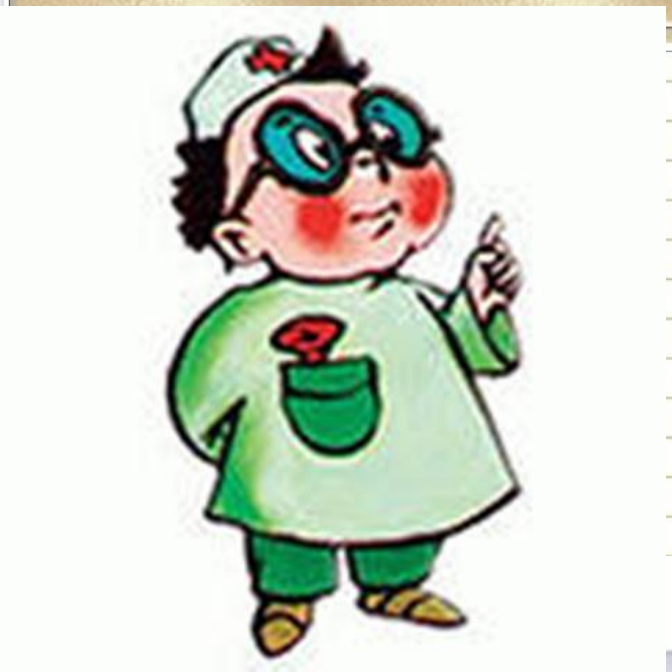

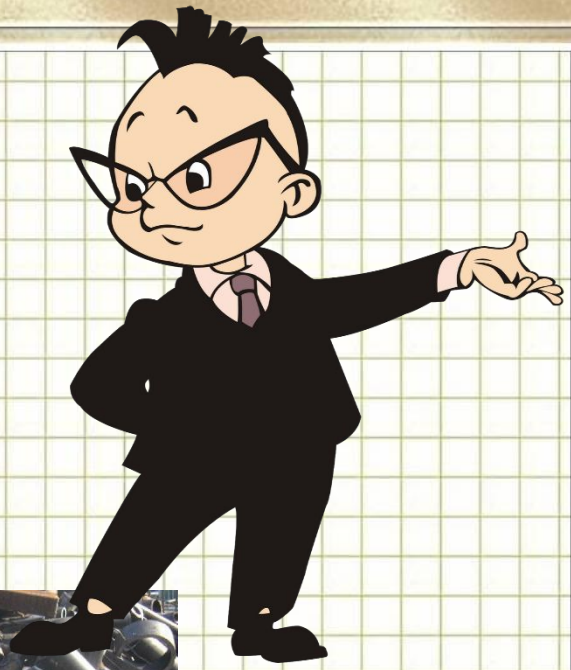

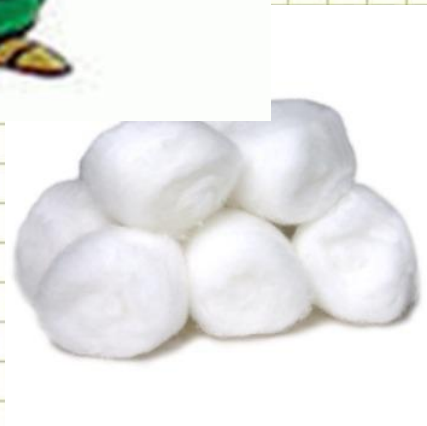

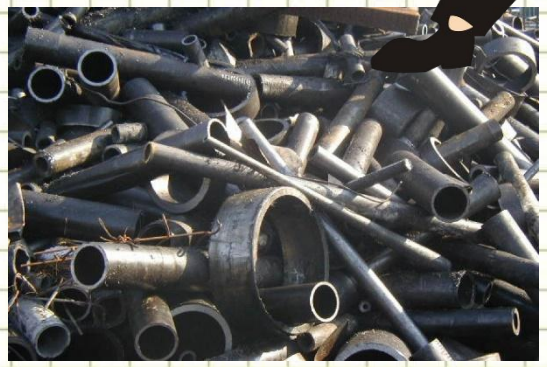

ВАТА ЖЕЛЕЗО ПОРОВНУ

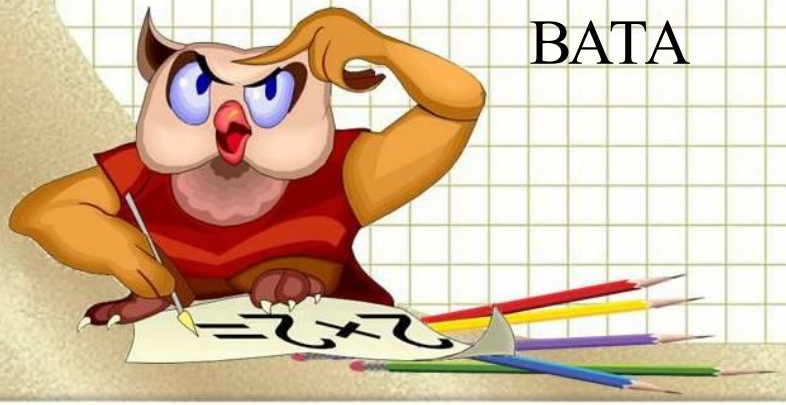

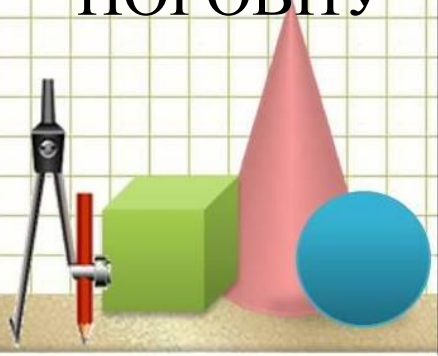

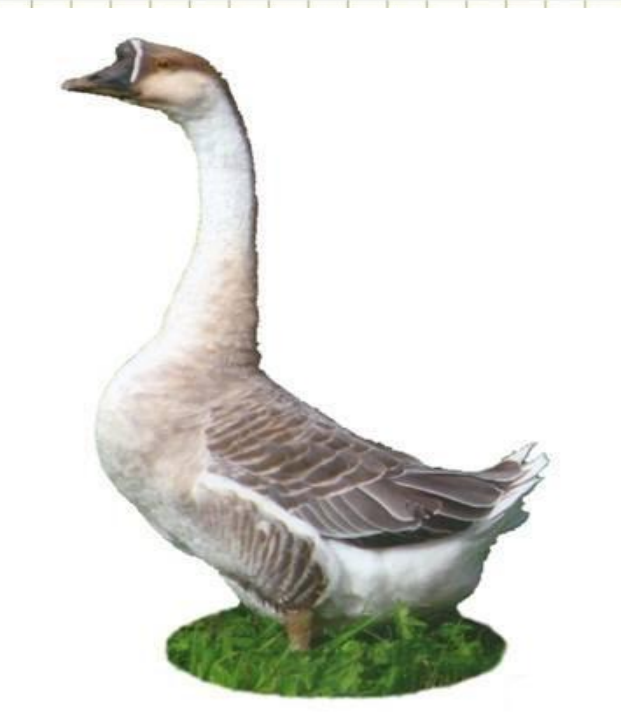

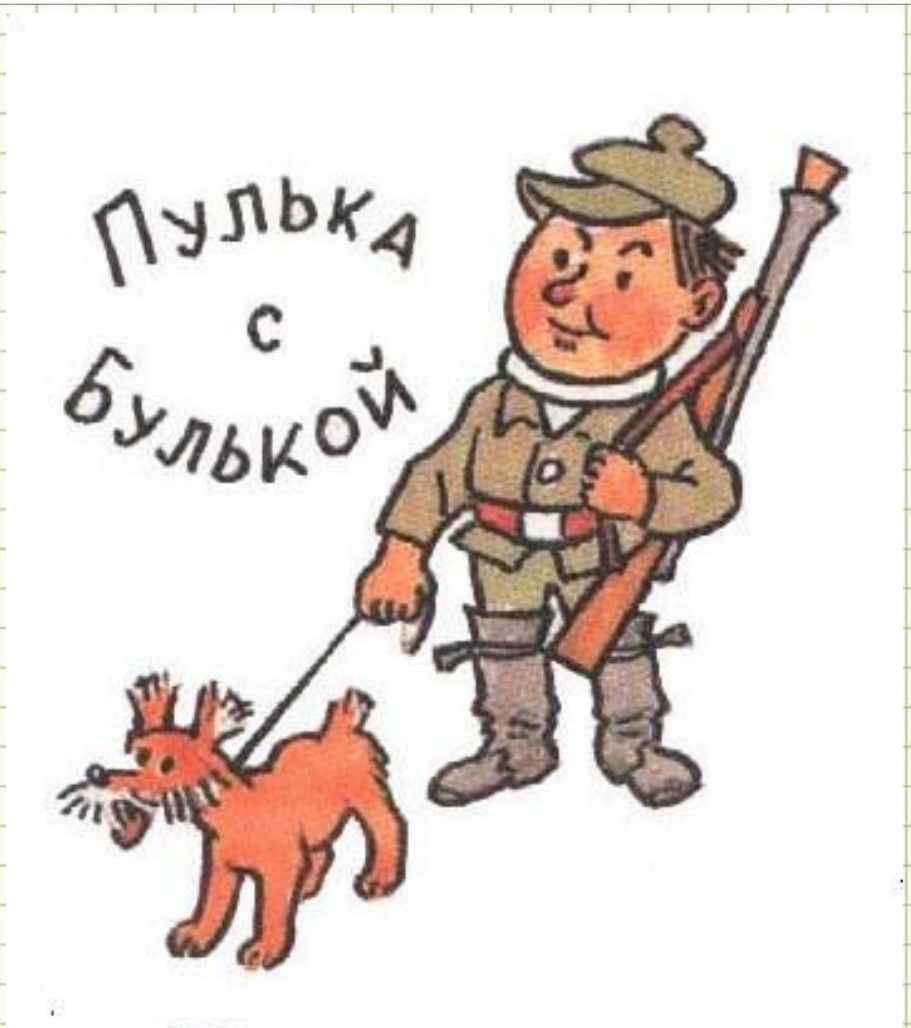

12 КГ

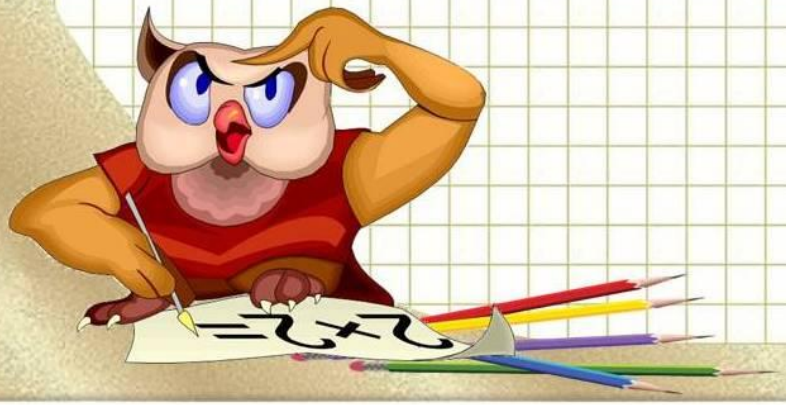

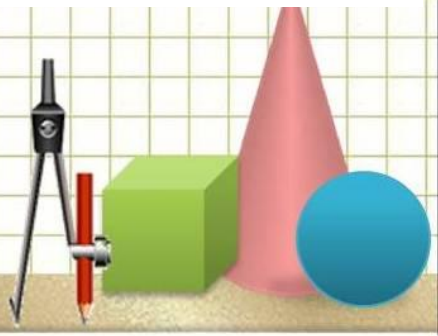

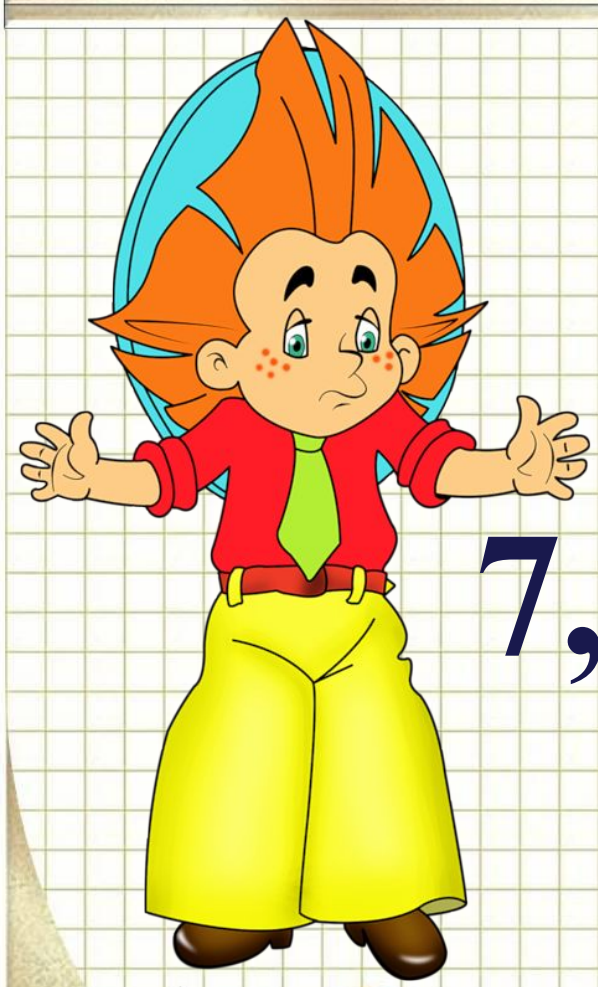

7, 9, 16, 25, 41, . . .

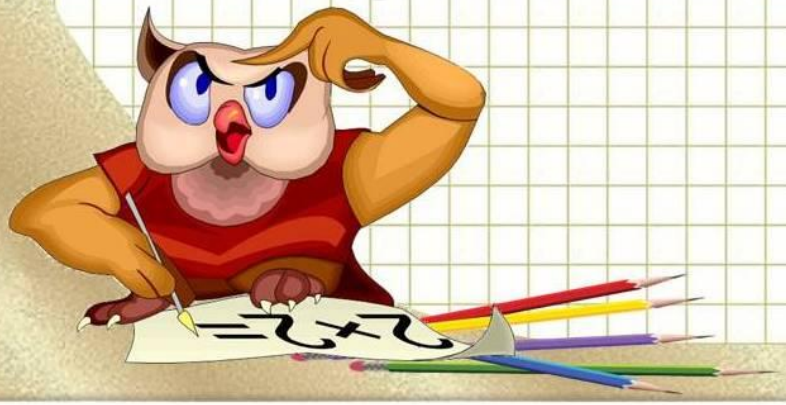

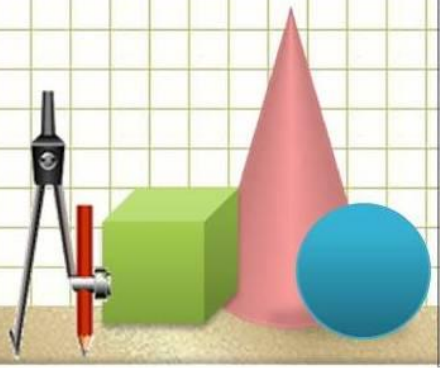

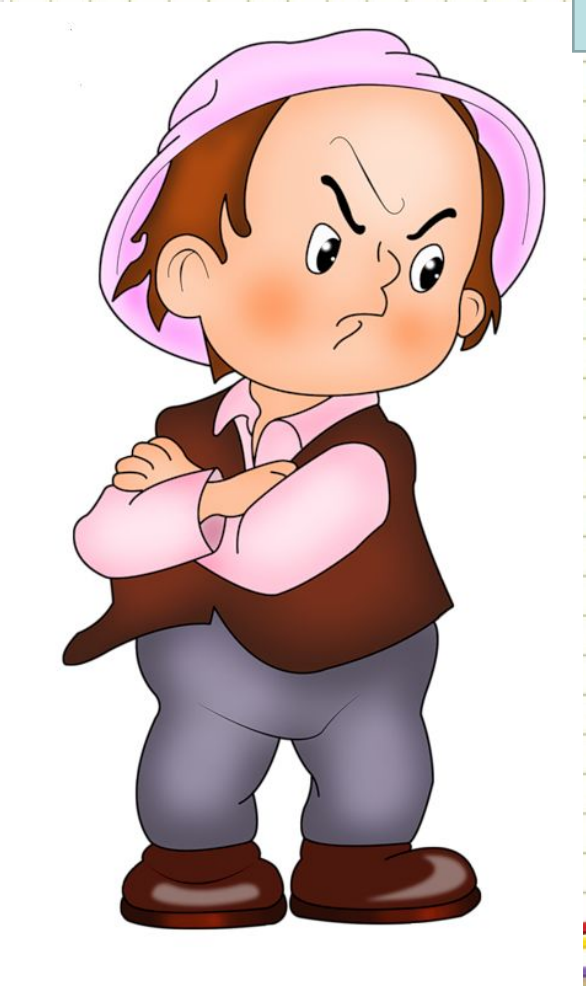

5 10 14 1

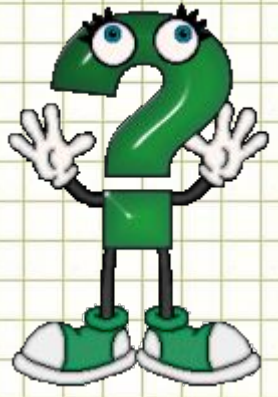

12 КРОЛИЧЬИХ УШЕЙ

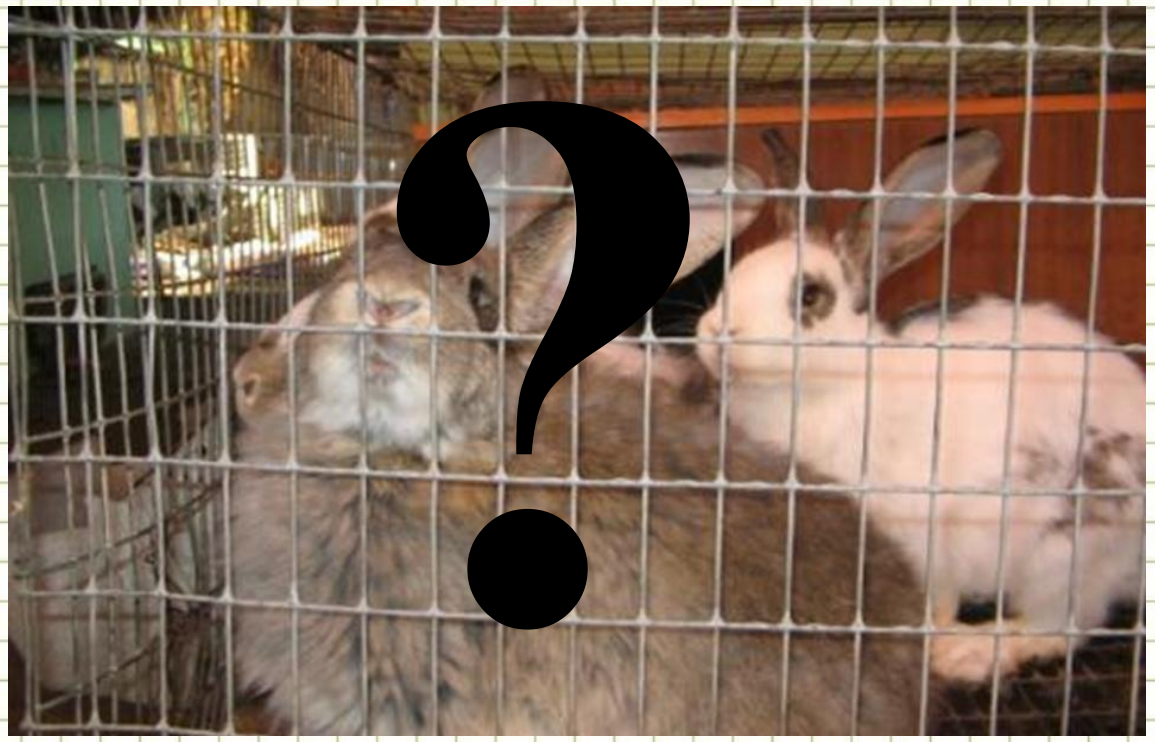

24 НОГИ

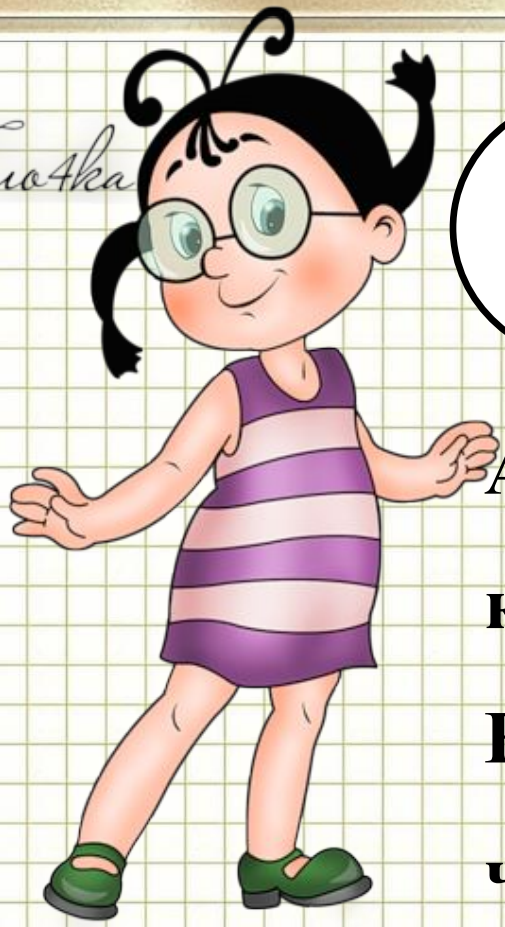

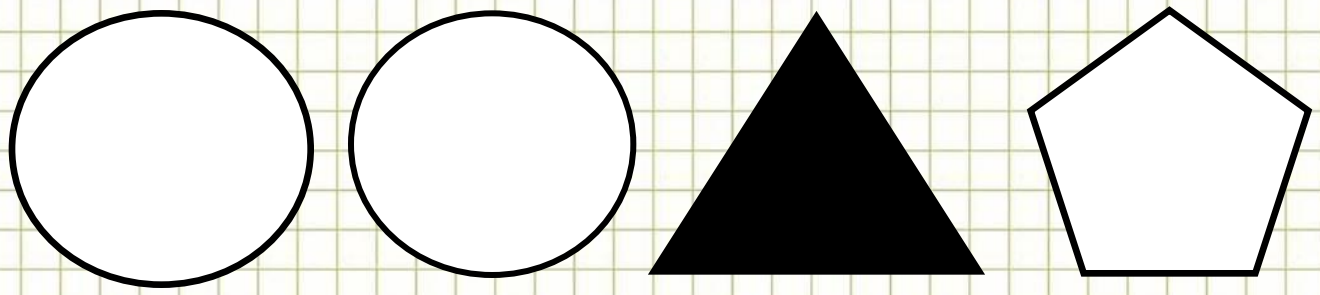

А) Все нераскрашенные фигуры – круги.

Б) Если фигура – треугольник, то она черного цвета.

В) Каждый круг раскрашен.

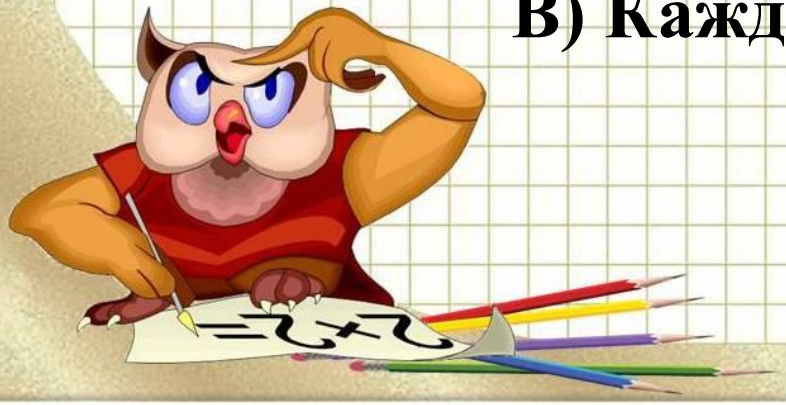

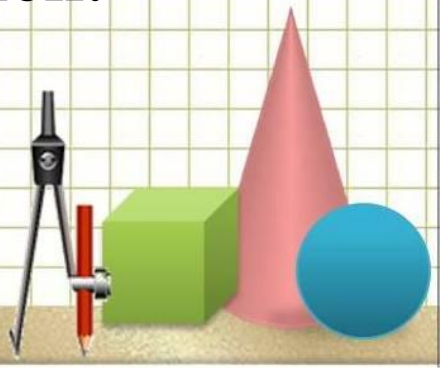

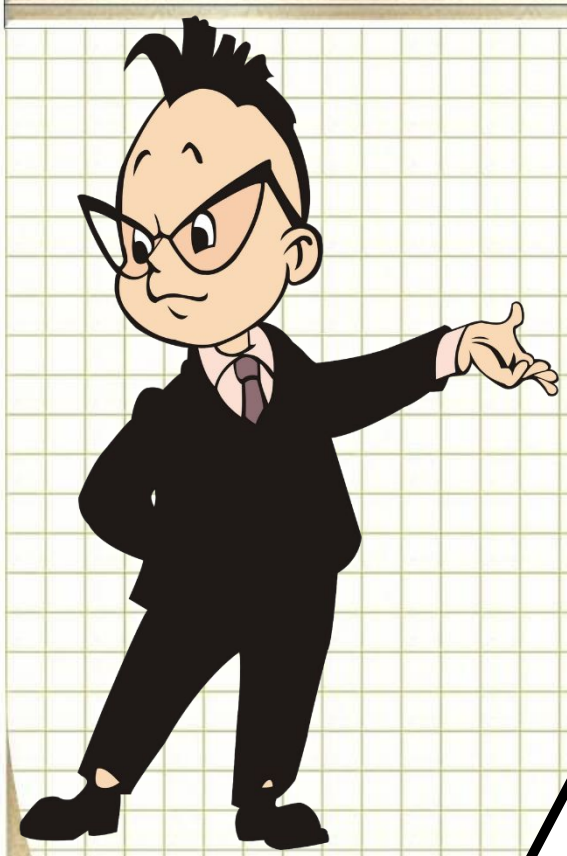

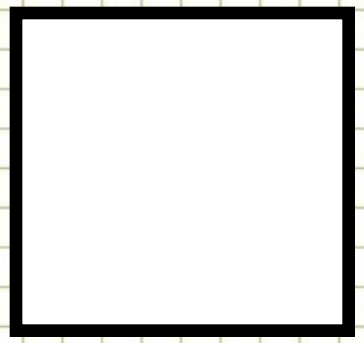

Построй большой треугольник

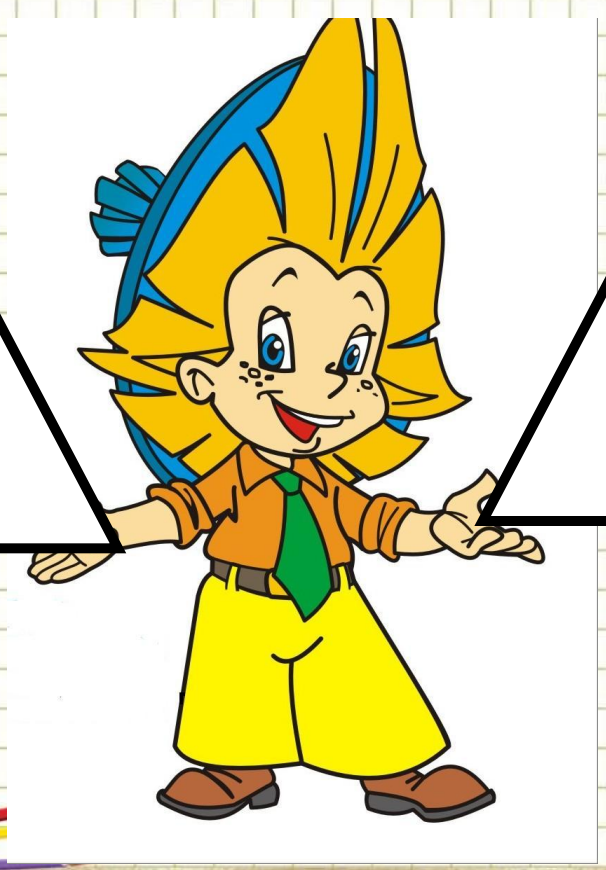

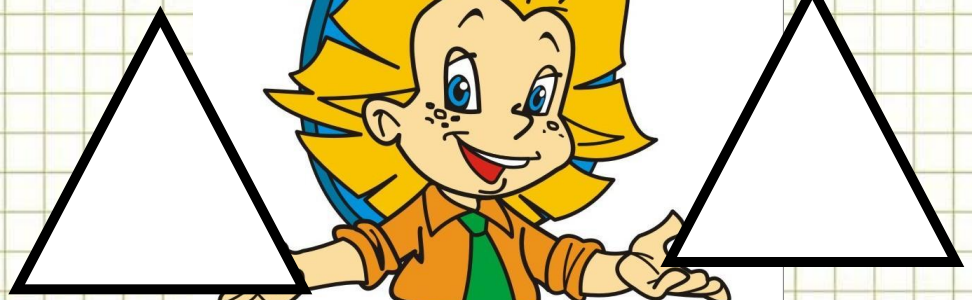

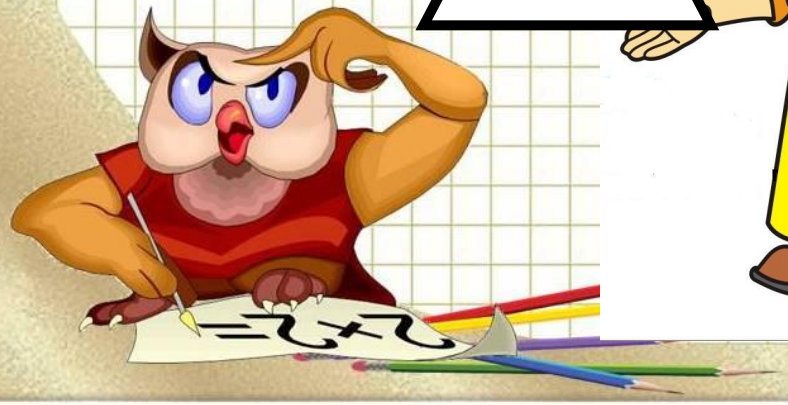

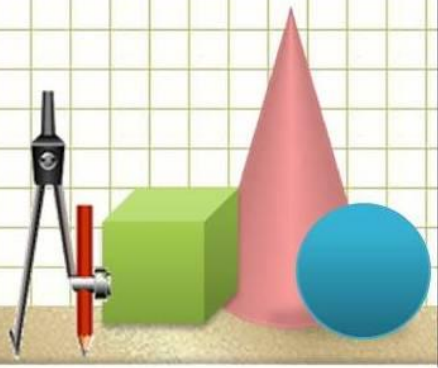

Составь примеры на вычитание, чтобы в разности получилось однозначное число.

29 58 64

47 45 52 36

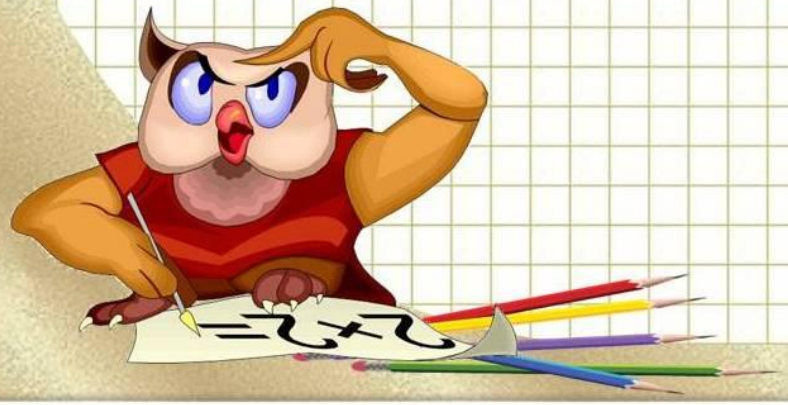

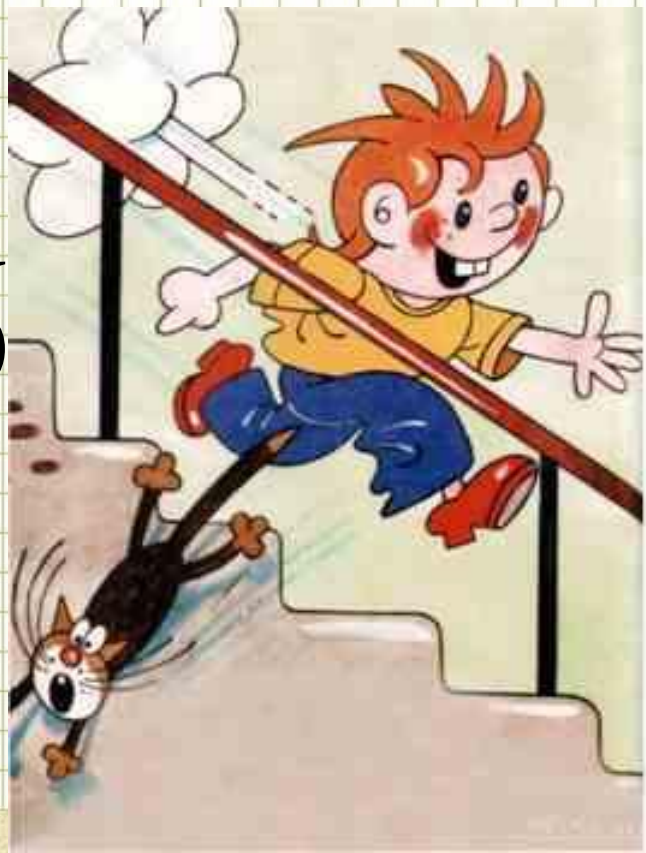

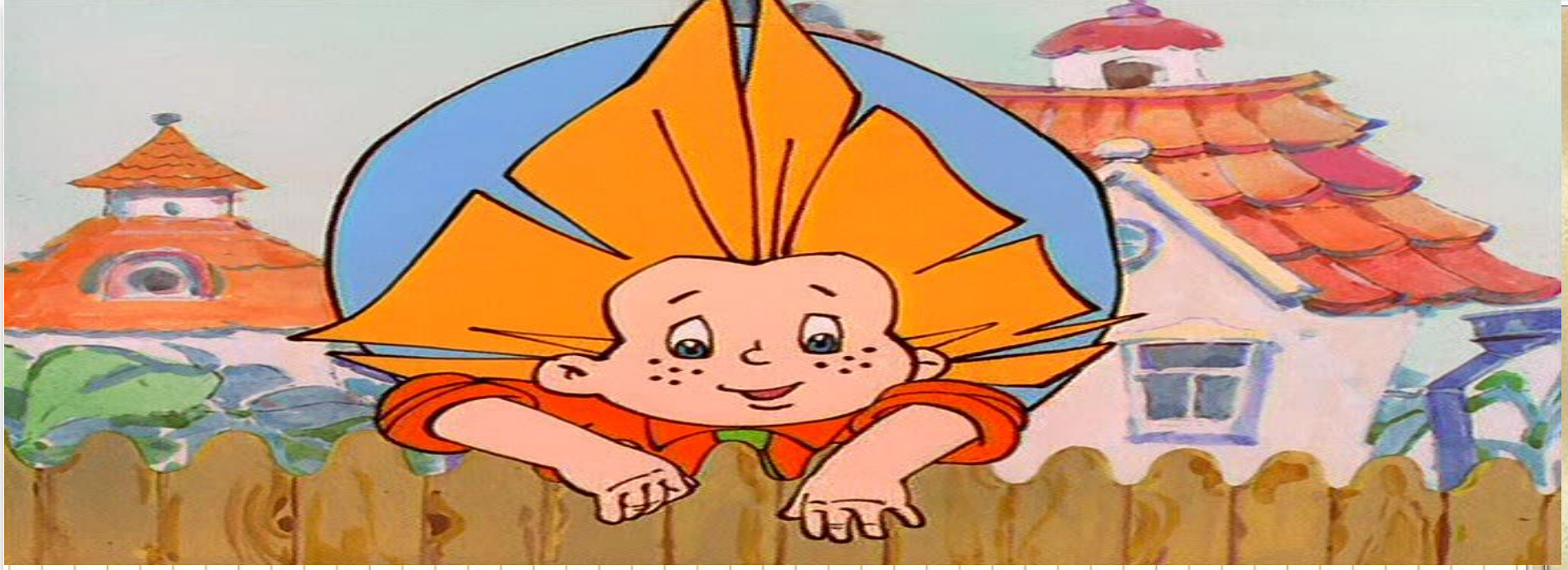

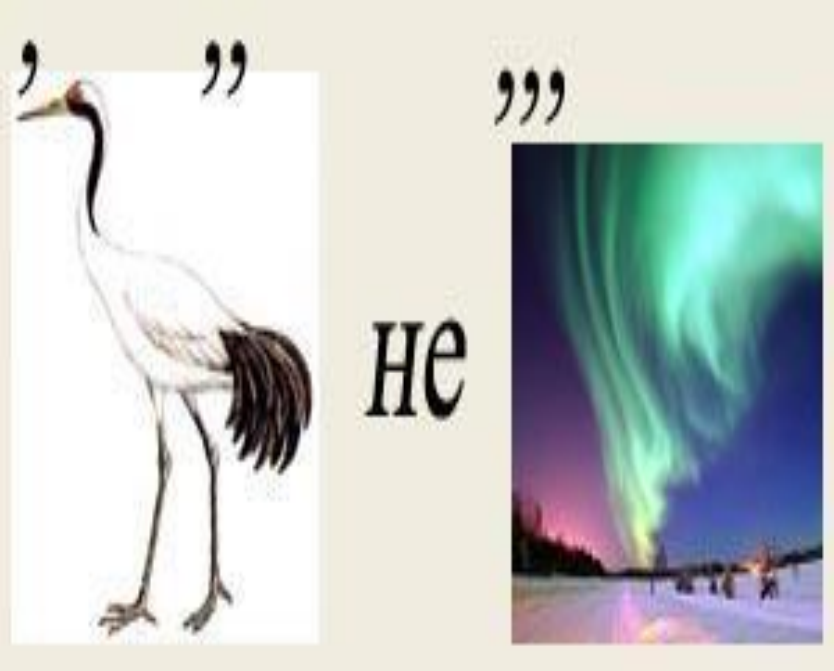
не

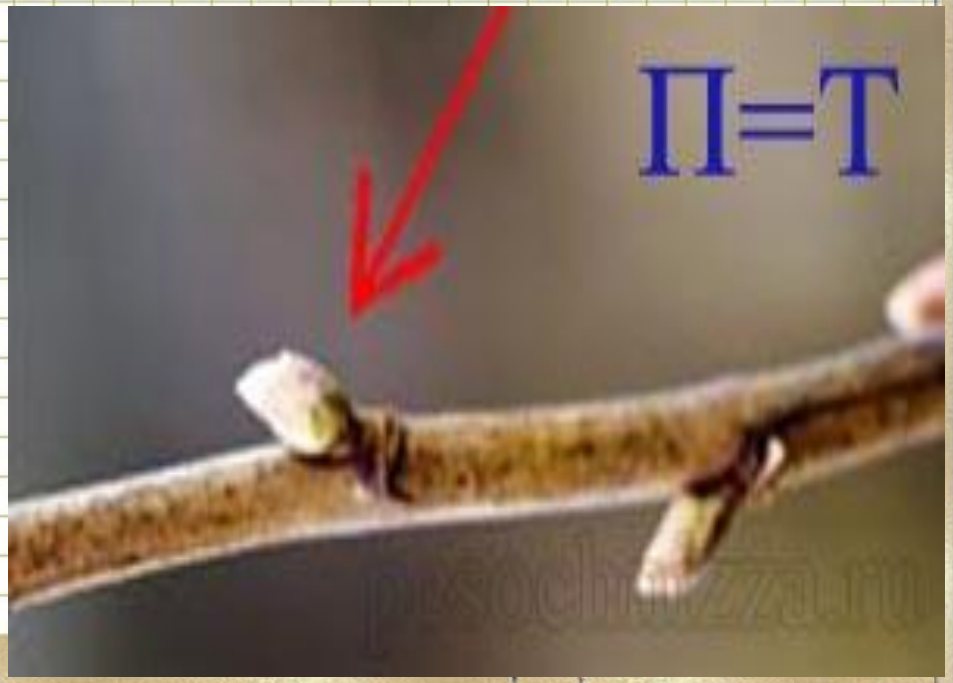
П=Т

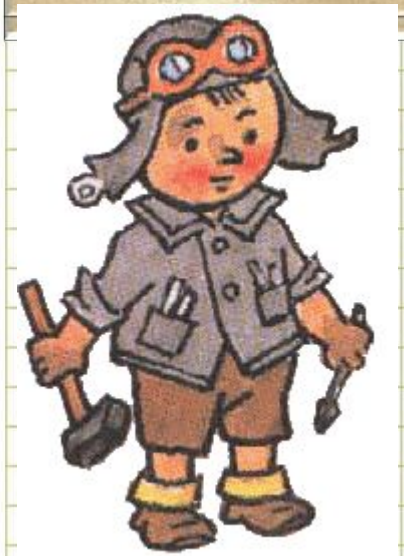

Винтик

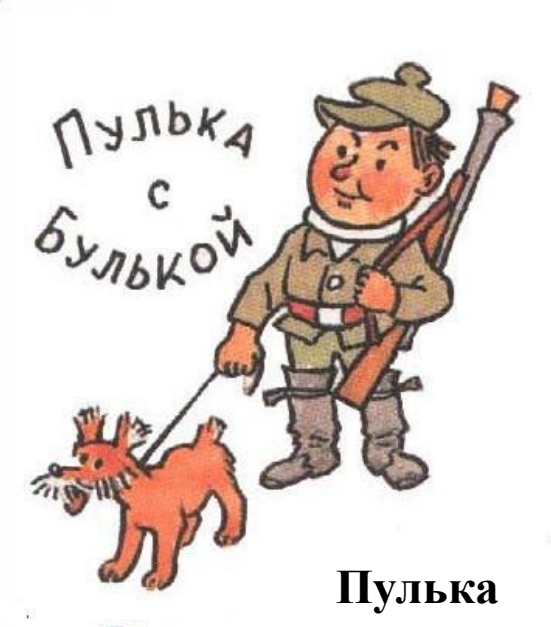

Пулька

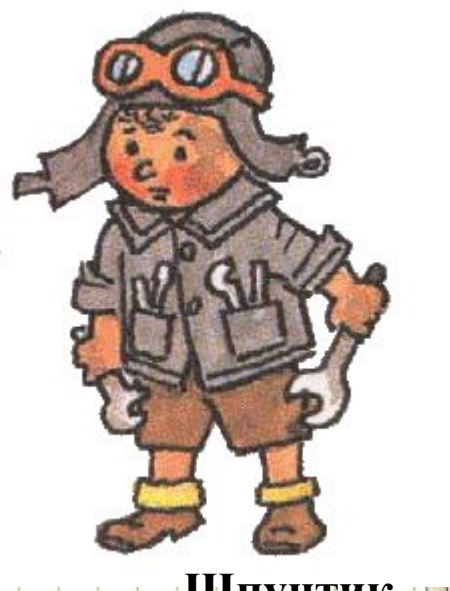

Шпунтик

?

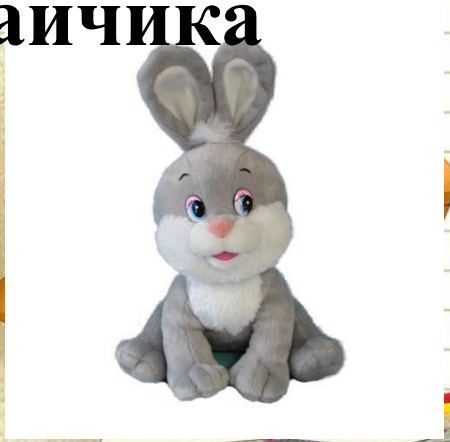

не прятал зайчика

?

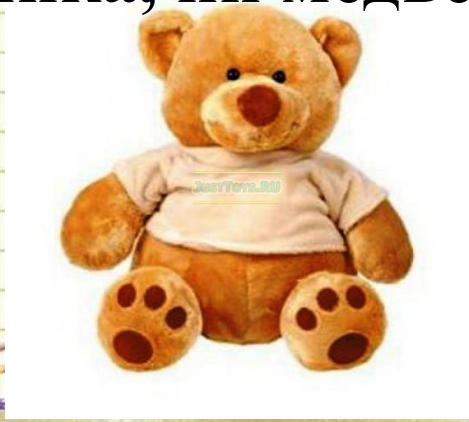

не прятал ни зайчика, ни медведя

?

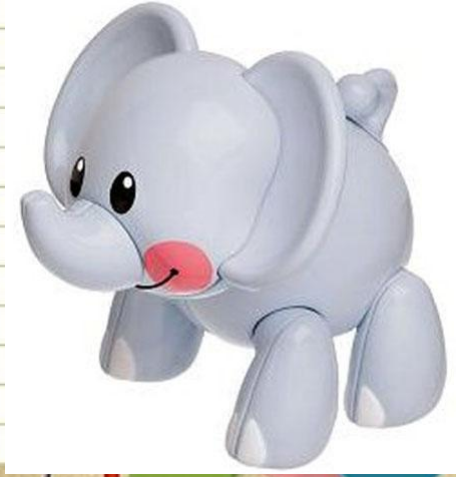

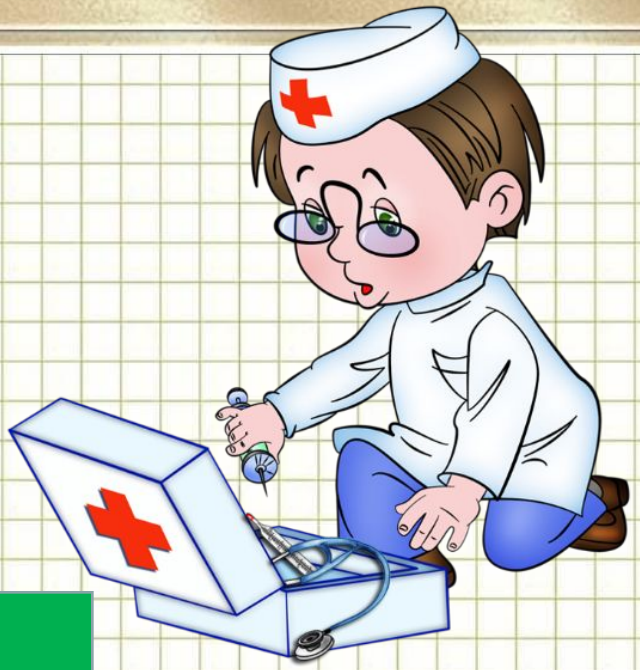

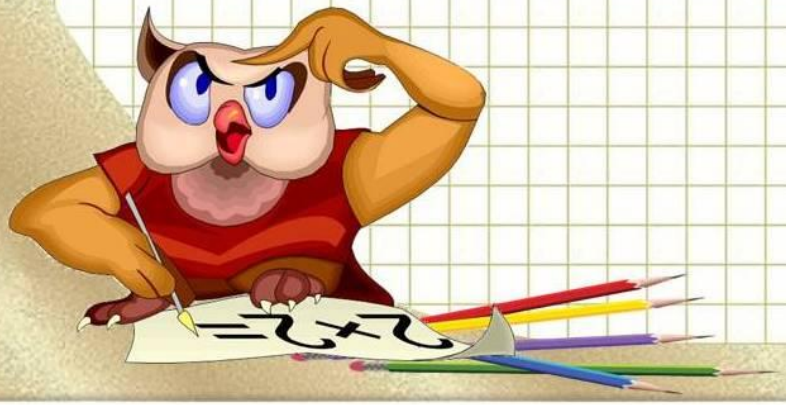

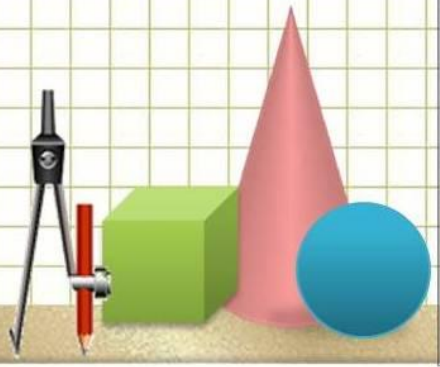