« Вот звонок нам дал сигнал:

Поработать час настал.

Так что время не теряем

И работать начинаем»

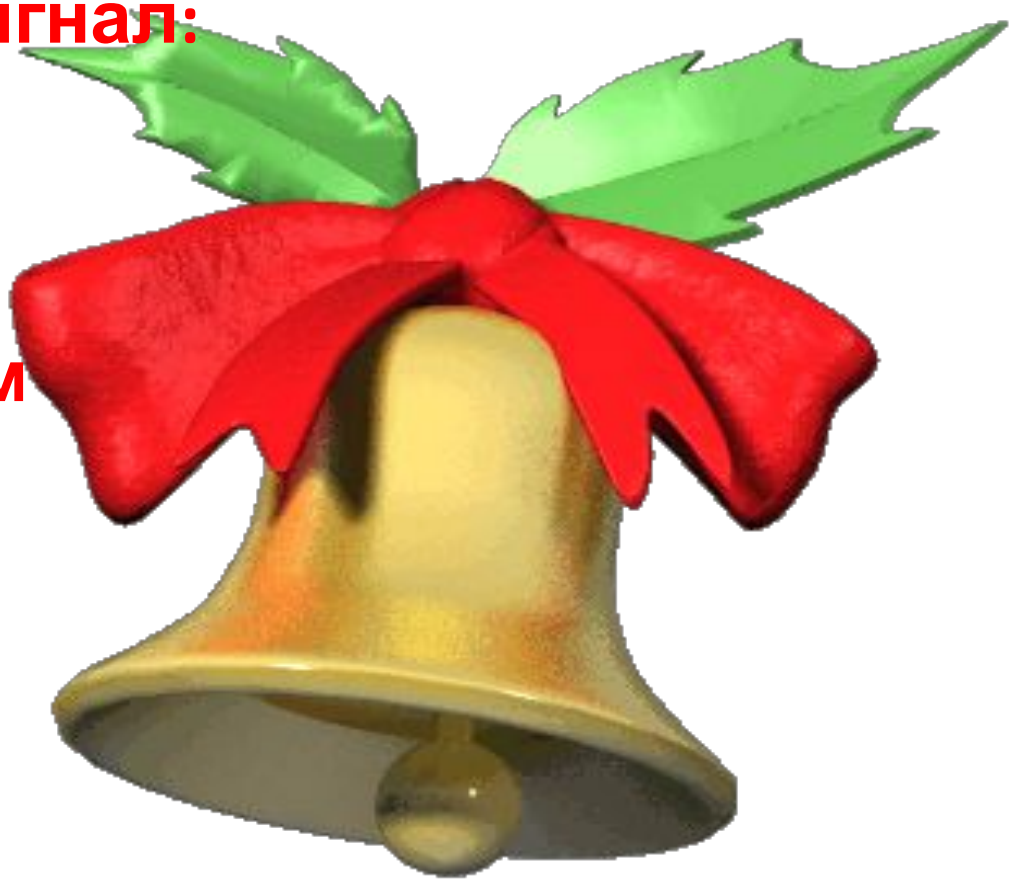

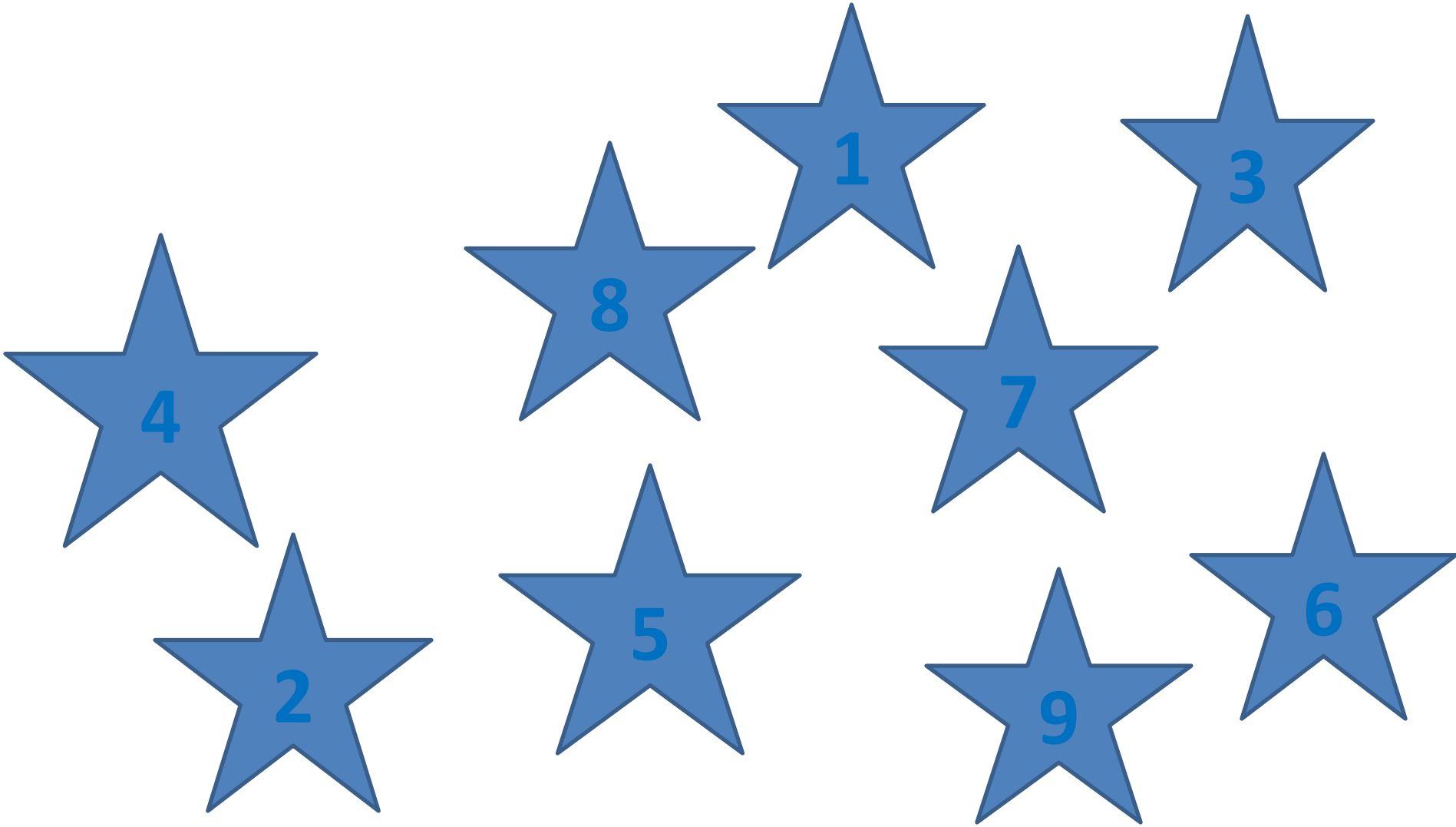
1
3
8
4
7
5
6
2
9

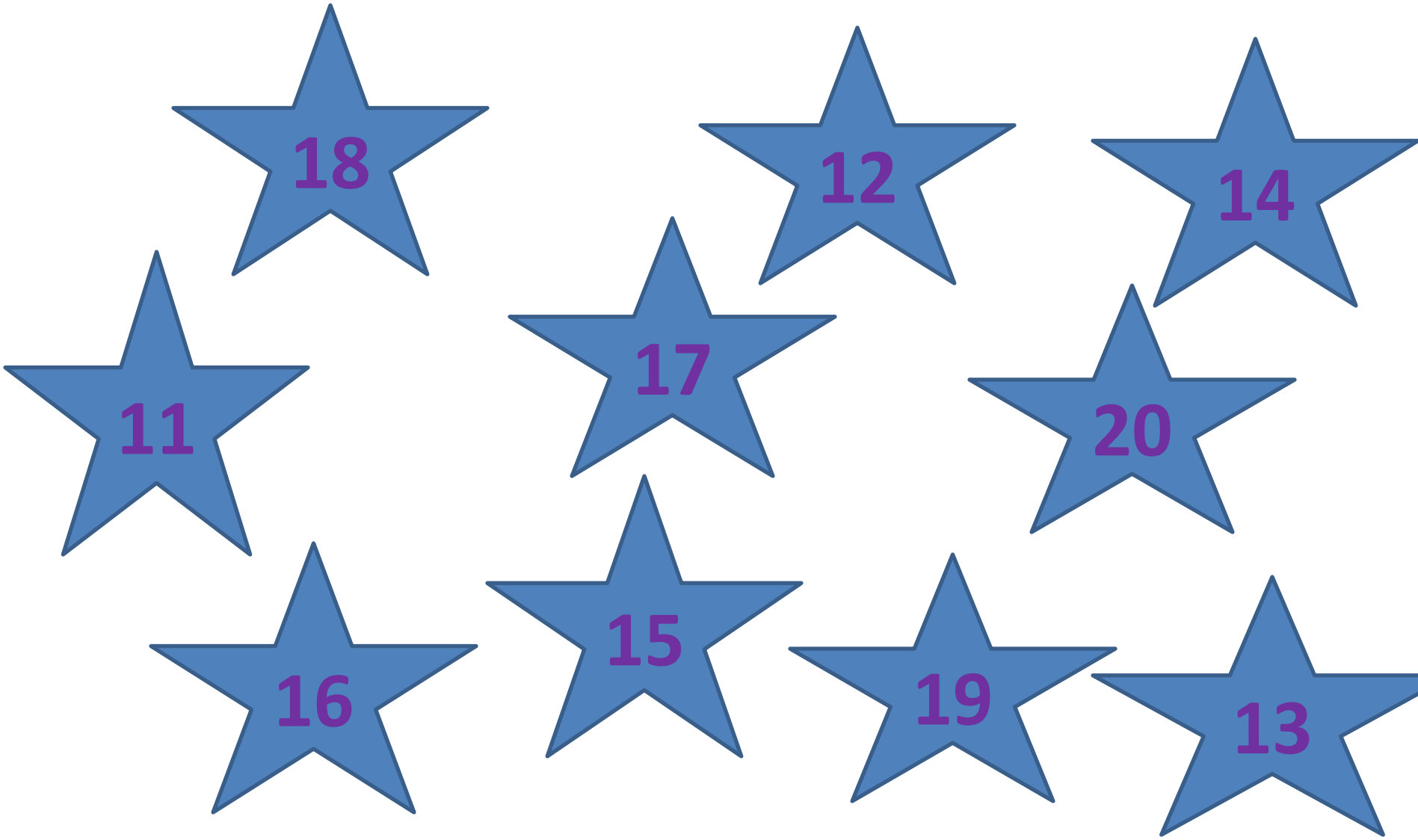
18
12
14
11
17
20
16
15
19
13

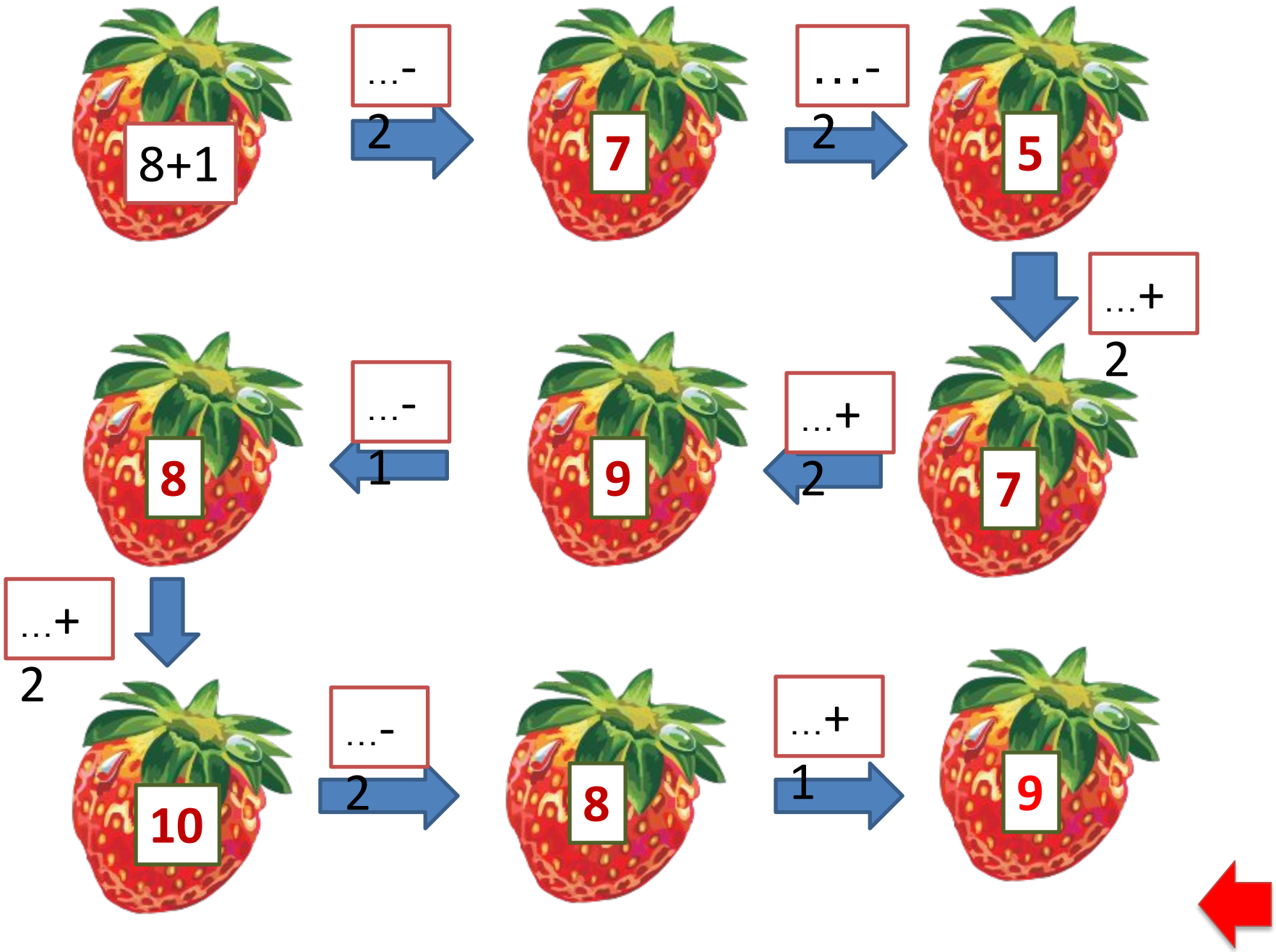
8+1
...-
2
7
...-
2
5
...+
2
7
...+
2
9
...-
1
8
...+
2
10
...-
2
8
...+
1
9

>, < или =

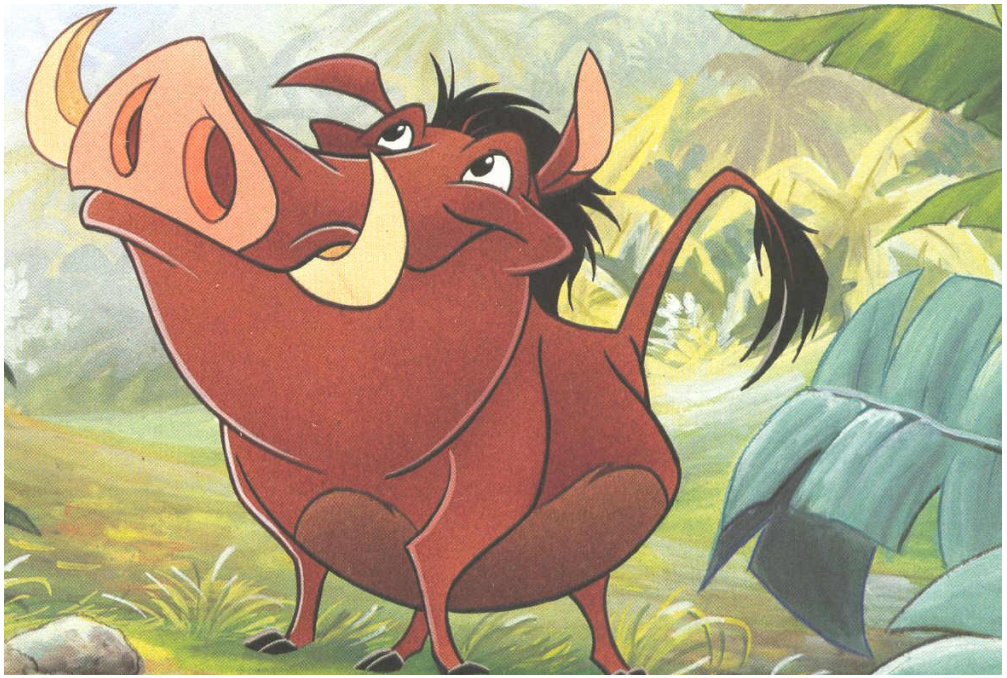

0 … 1	2 … 4
4 … 5	10 … 7
8 … 7	8 … 10

>, < или =

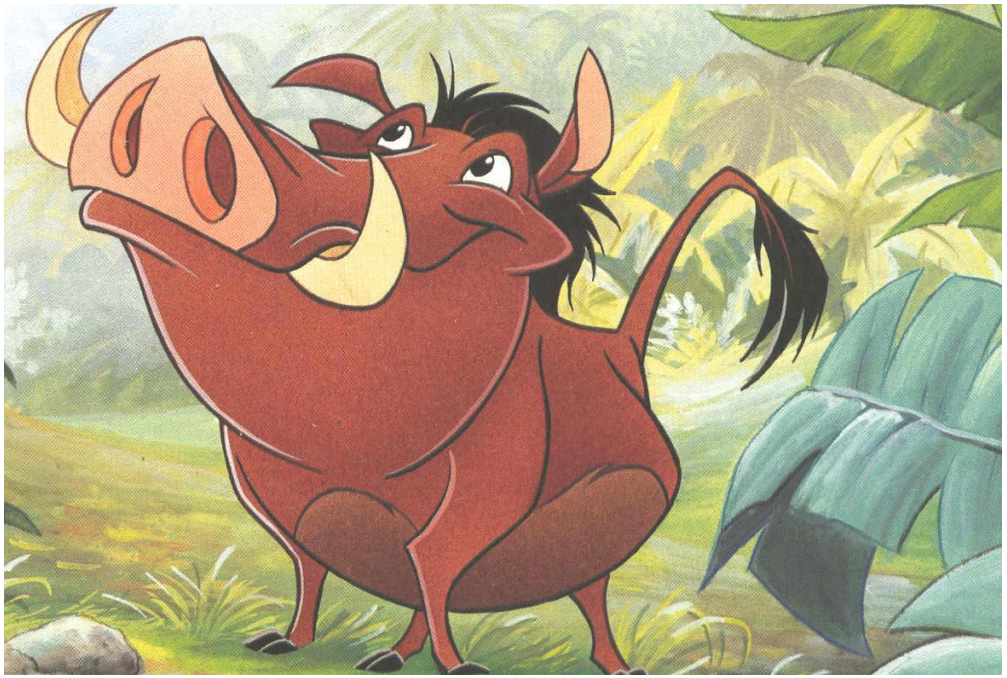

0 < 1	2 … 4
4 < 5	10 … 7
8 > 7	8 … 10

>, < или =

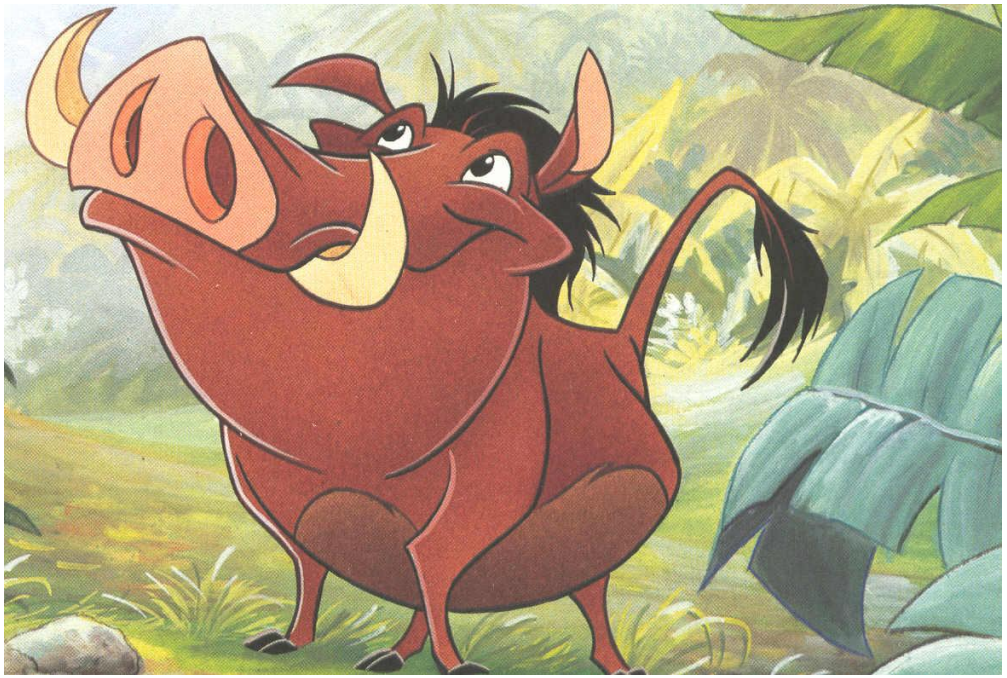

0 < 1	2 < 4
4 < 5	10 > 7
8 > 7	8 < 10

5	
3	…
…	4

6	
3	…
…	4

8	
6	…
…	5

10	
7	…
…	6

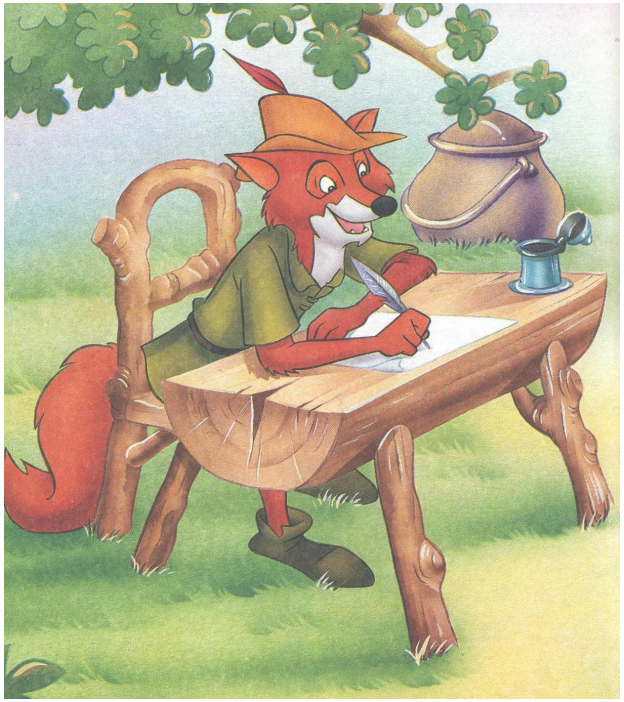

9	
5	…
…	1

5	
3	2
…	4

6	
3	…
…	4

8	
6	…
…	5

10	
7	…
…	6

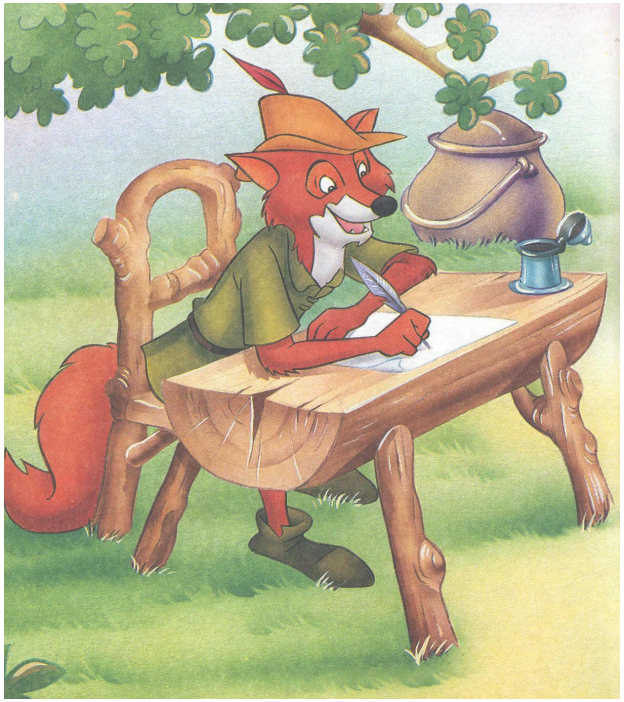

9	
5	…
…	1

5	
3	2
1	4

6	
3	…
…	4

8	
6	…
…	5

10	
7	…
…	6

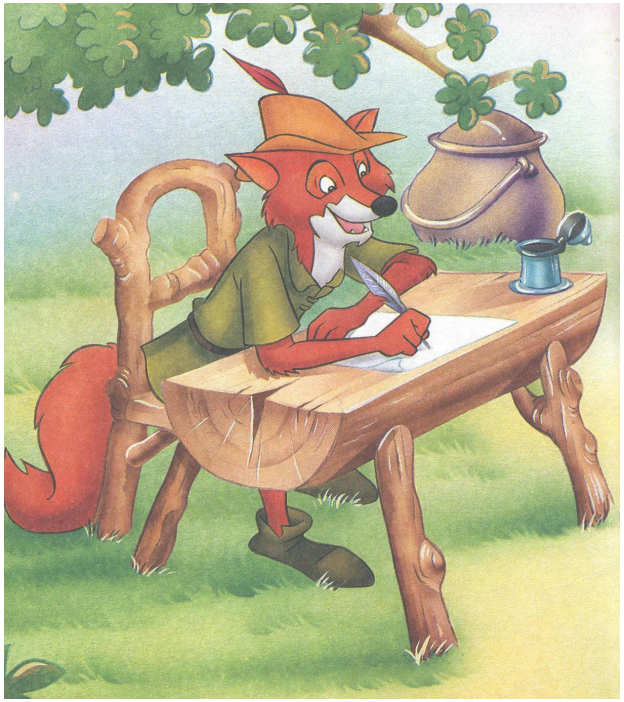

9	
5	…
…	1

5	
3	2
1	4

6	
3	3
…	4

8	
6	…
…	5

10	
7	…
…	6

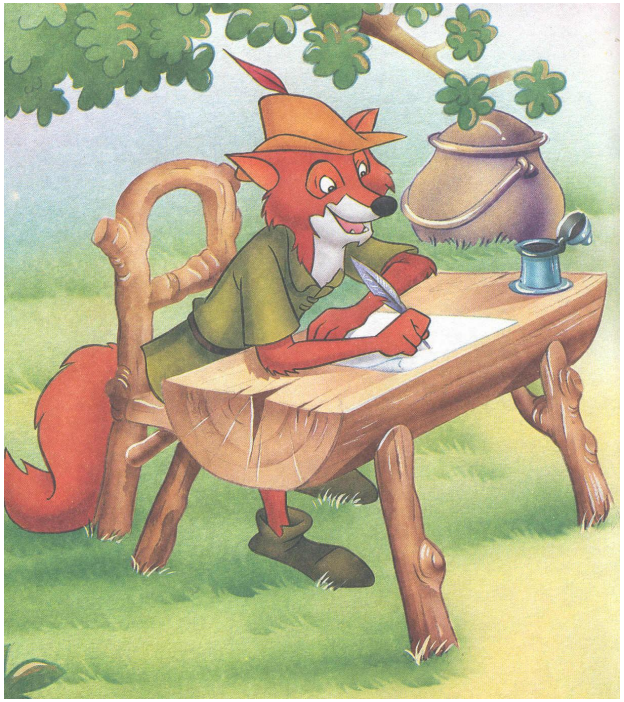

9	
5	…
…	1

5	
3	2
1	4

6	
3	3
2	4

8	
6	…
…	5

10	
7	…
…	6

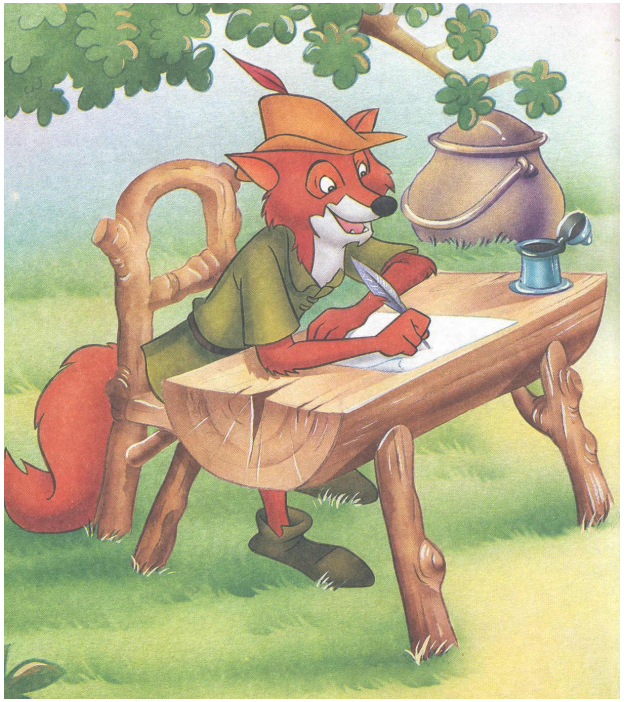

9	
5	…
…	1

5	
3	2
1	4

6	
3	3
2	4

8	
6	2
…	5

10	
7	…
…	6

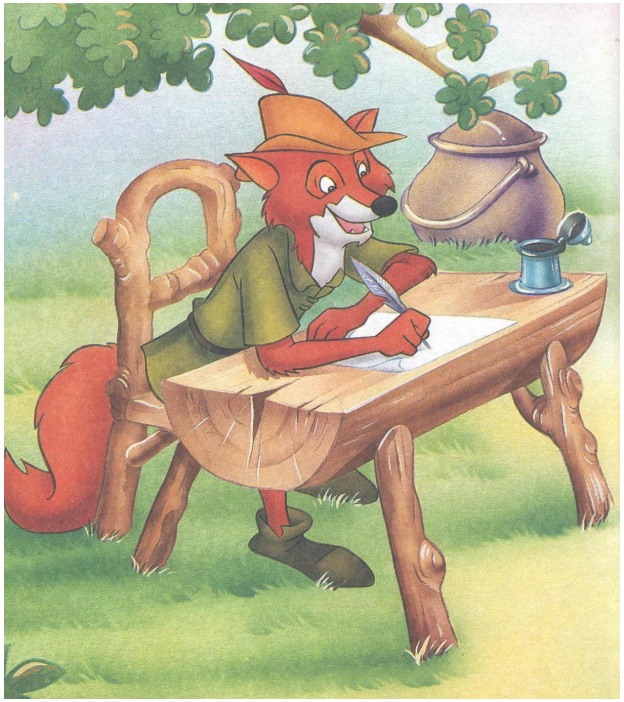

9	
5	…
…	1

5	
3	2
1	4

6	
3	3
2	4

8	
6	2
3	5

10	
7	…
…	6

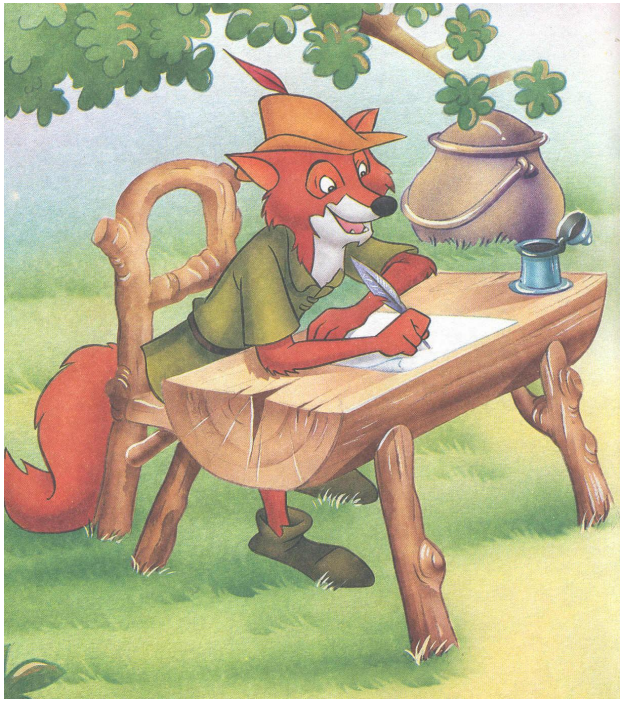

9	
5	…
…	1

5	
3	2
1	4

6	
3	3
2	4

8	
6	2
3	5

10	
7	3
…	6

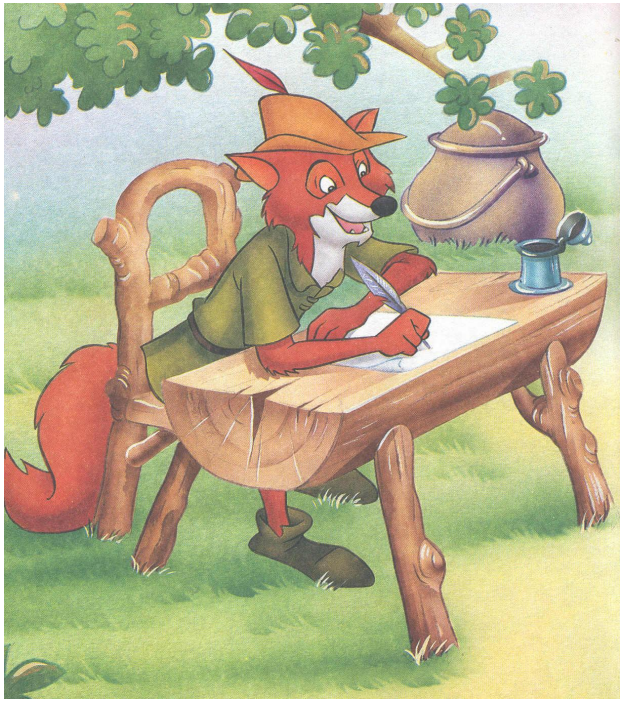

9	
5	…
…	1

5	
3	2
1	4

6	
3	3
2	4

8	
6	2
3	5

10	
7	3
4	6

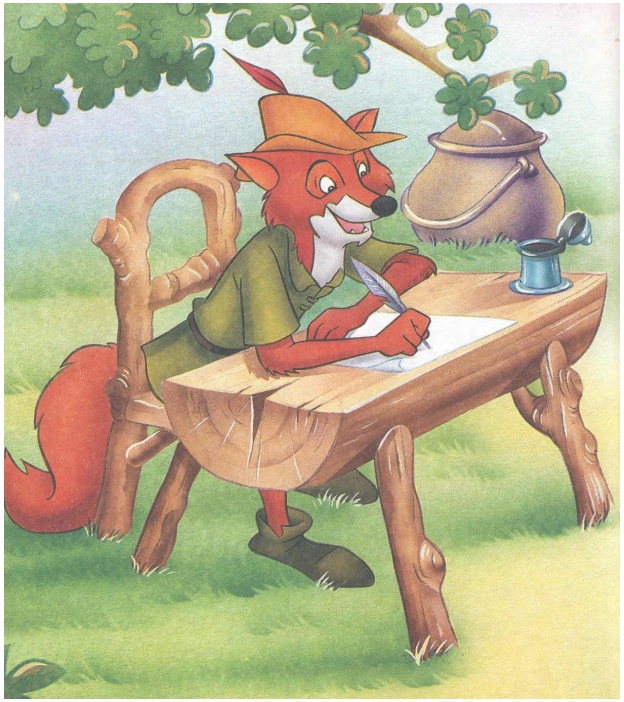

9	
5	…
…	1

5	
3	2
1	4

6	
3	3
2	4

8	
6	2
1	5

10	
7	3
4	6

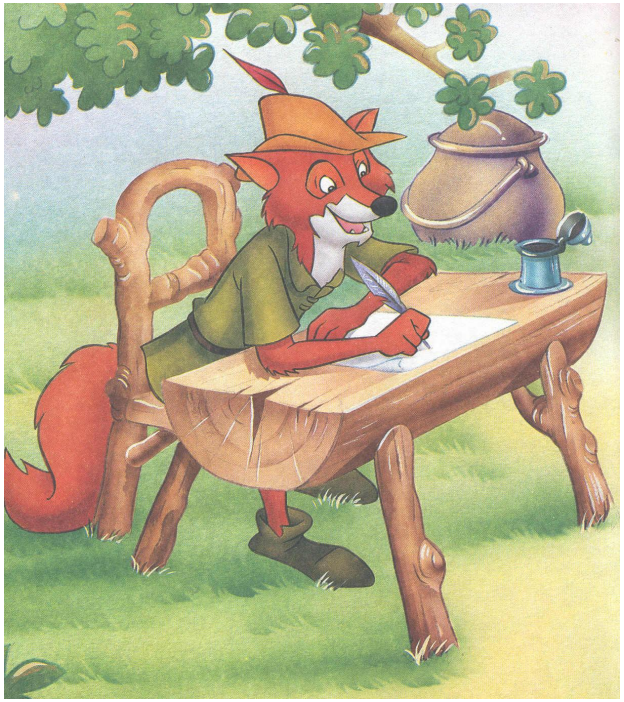

9	
5	4
…	1

5	
3	2
1	4

6	
3	3
2	4

8	
6	2
3	5

10	
7	3
4	6

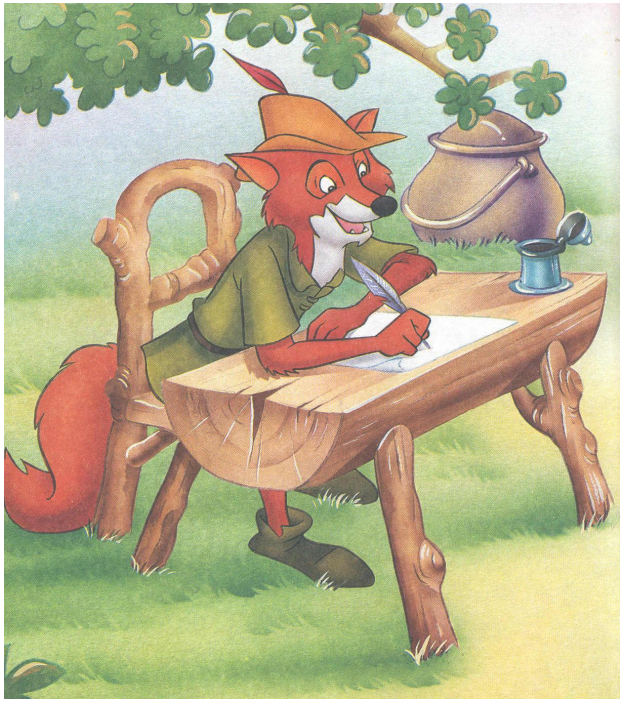

9	
5	4
8	1

УСЛОВИЕ	ВОПРОС
РЕШЕНИЕ	ОТВЕТ

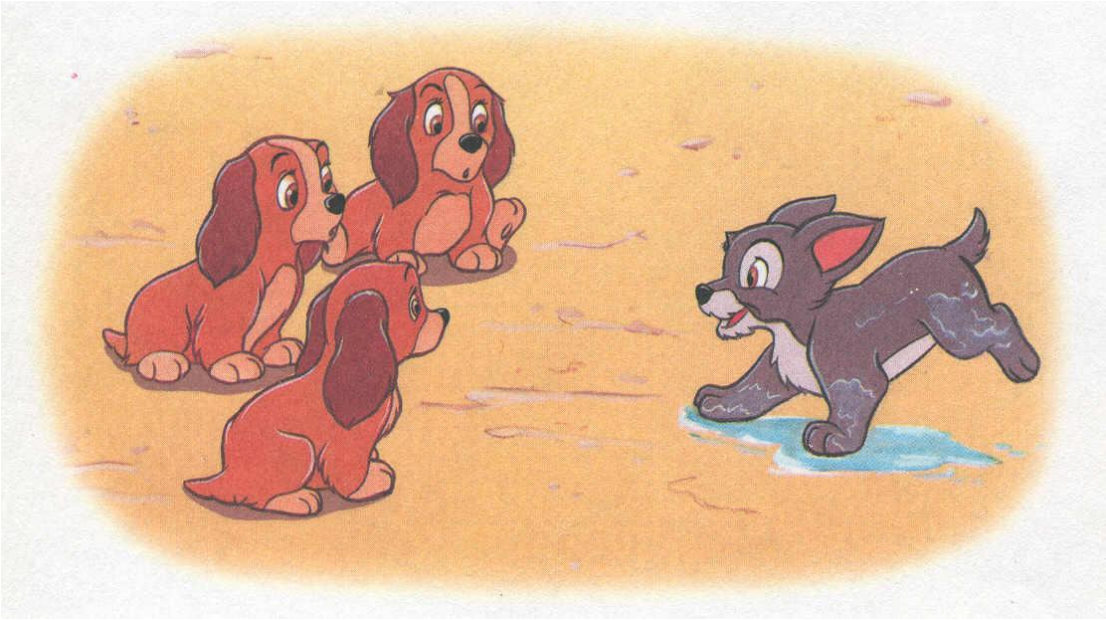

На картинке 3 рыжих щенка
и 1 серый щенок.

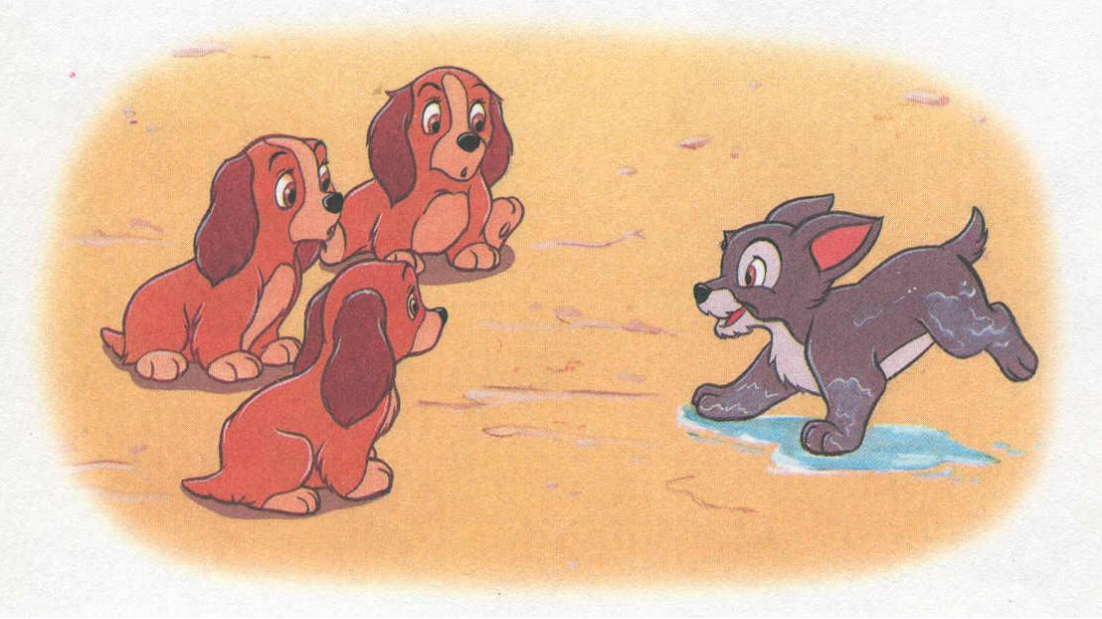

На картинке 3 рыжих щенков и 1 серый щенок. Сколько щенков на картинке?

На картинке 3 рыжих щенков и 1 серый щенок. Сколько щенков на картинке?

Решение:

3 + 1 = 4 (щ.)

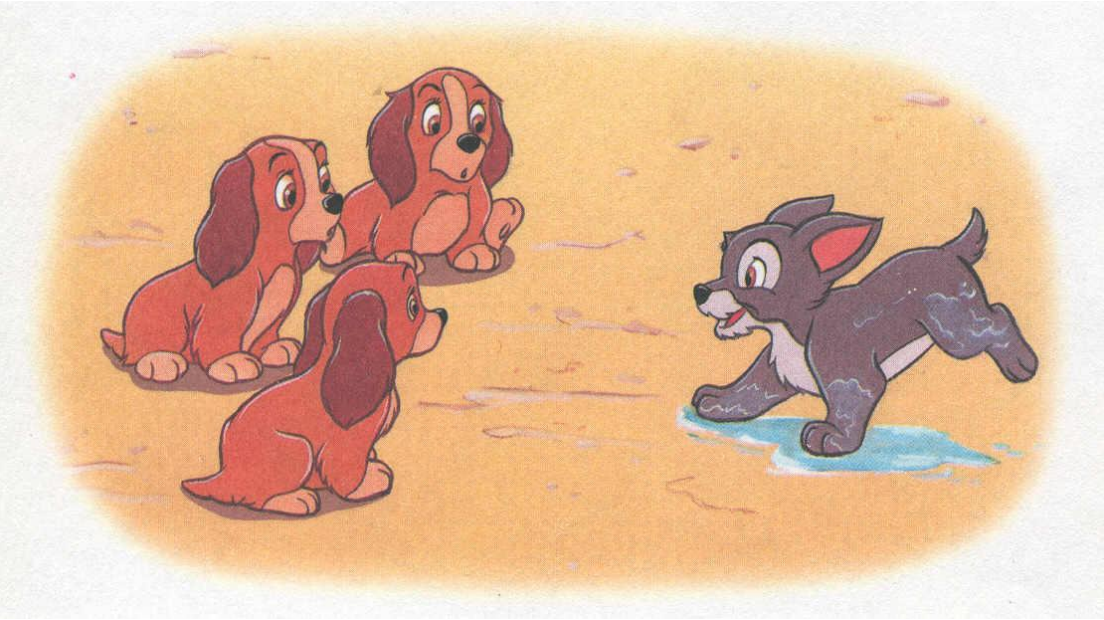

На картинке 3 рыжих щенков и 1 серый щенок. Сколько щенков на картинке?

Решение:

3 + 1 = 4 (щ.)

Ответ: 4 щ.

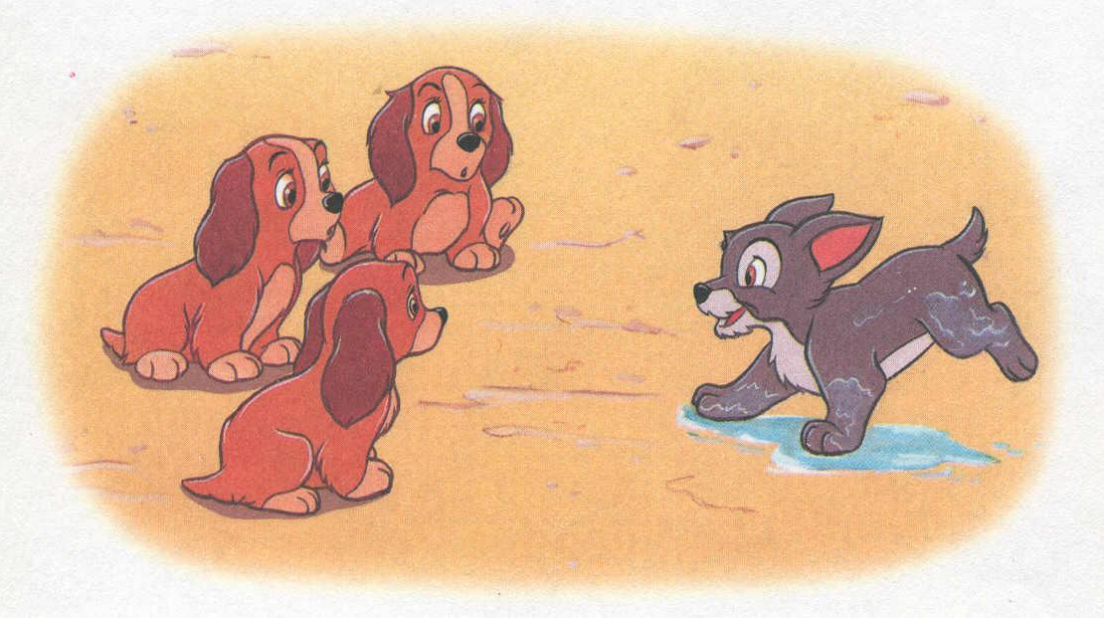

Слева на картинке изображены 3 утёнка. Справа – столько же. Сколько утят на картинке?

СЛЕВА	СПРАВА
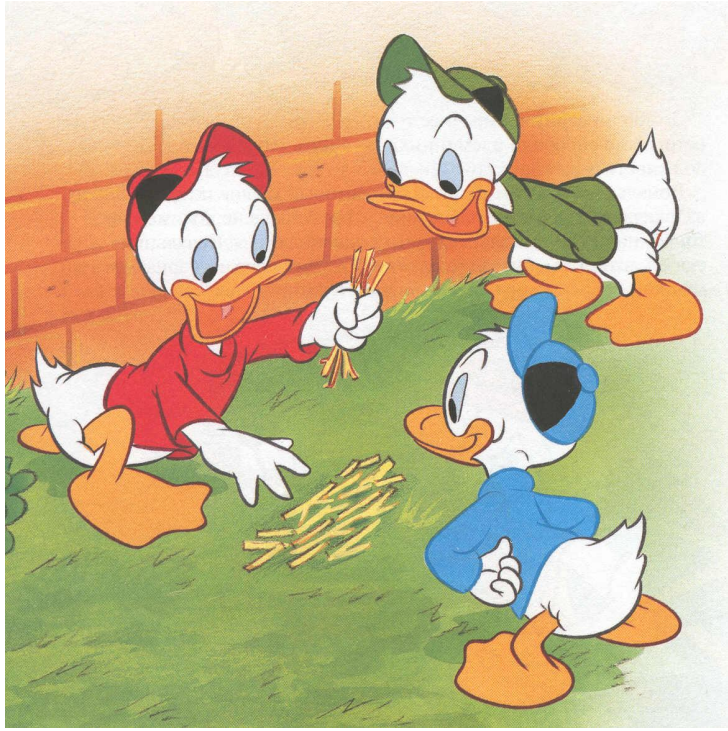	СТОЛЬКО ЖЕ

Слева на картинке изображены 3 утёнка. Справа – столько же. Сколько утят на картинке?

СЛЕВА	СПРАВА
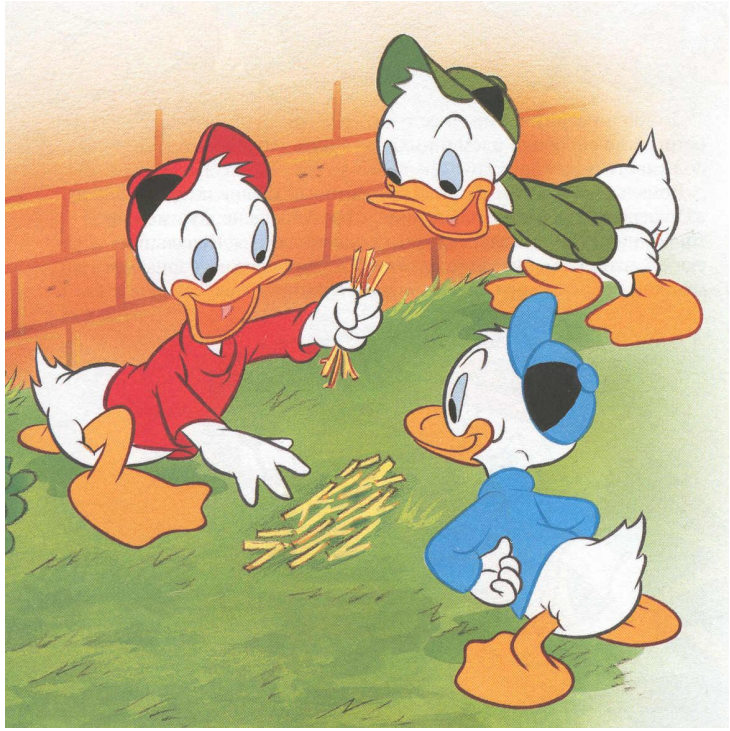	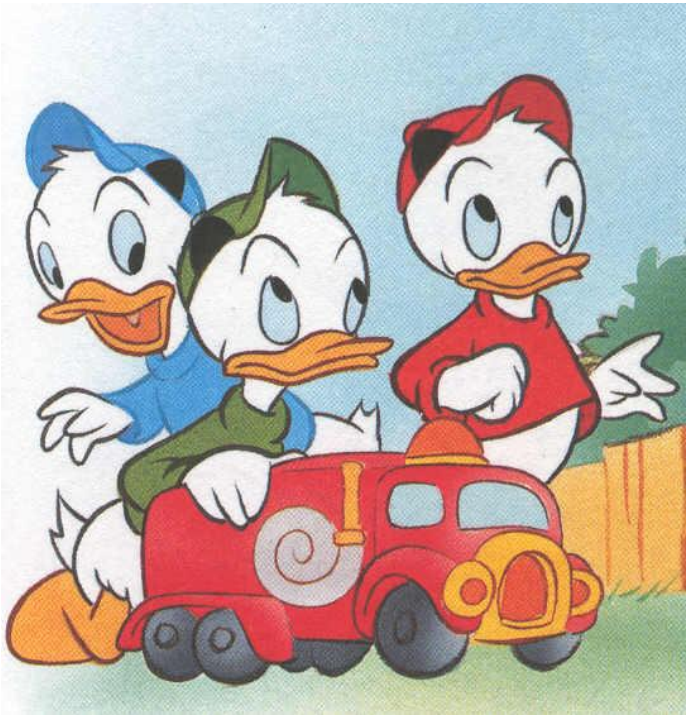

СЛЕВА	СПРАВА
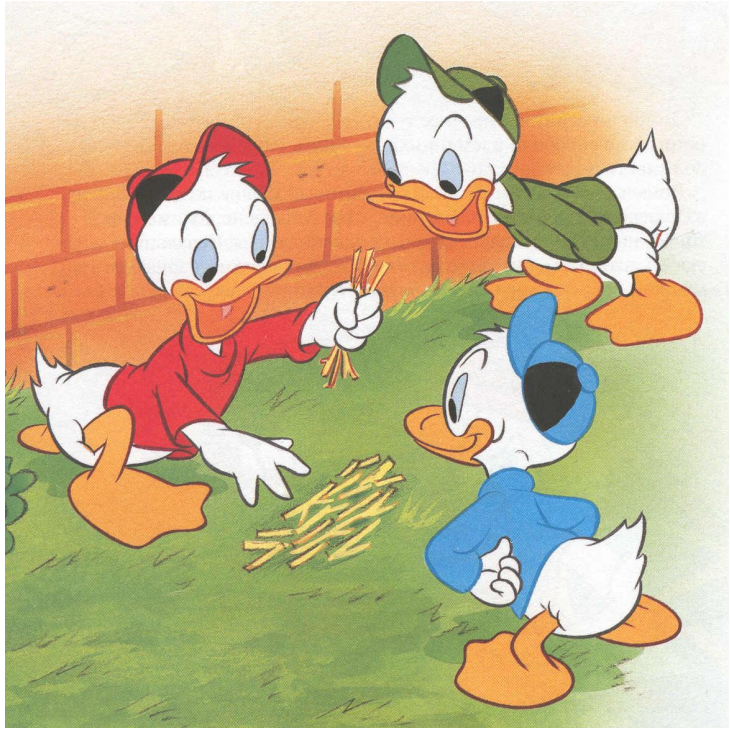	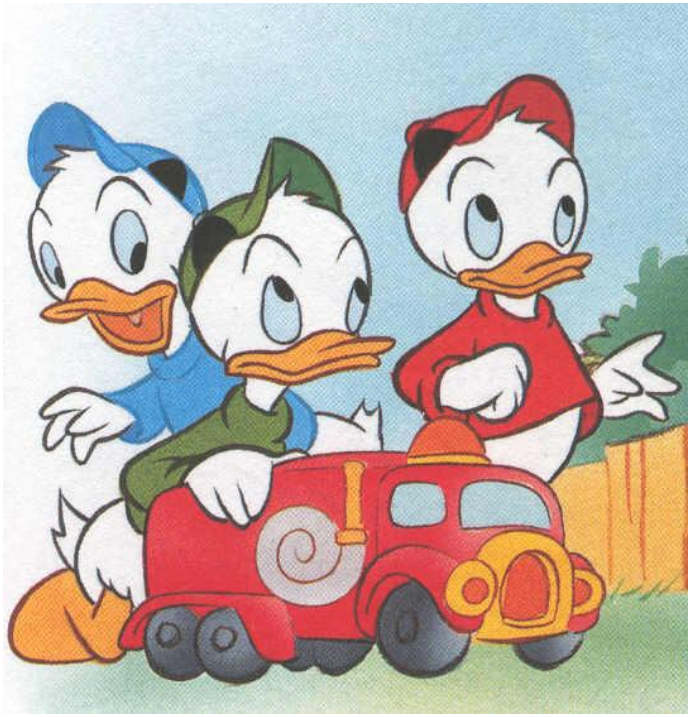

РЕШЕНИЕ:

3 + 3 = 6 (ут.)

СЛЕВА	СПРАВА
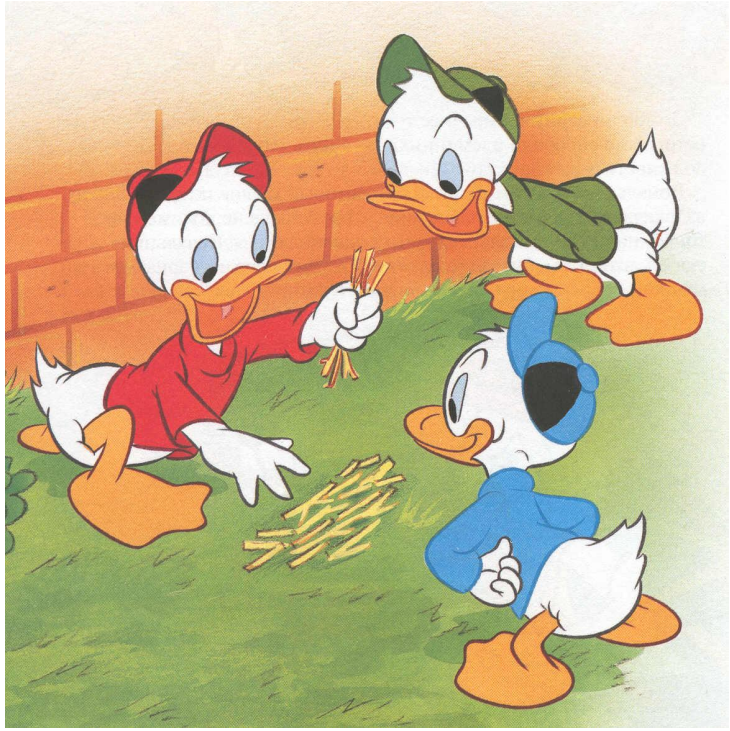	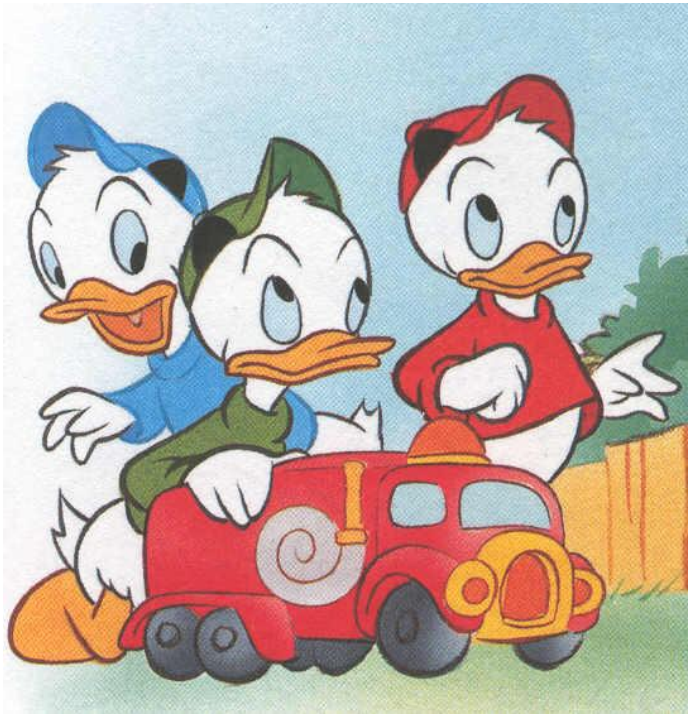

РЕШЕНИЕ:

3 + 3 = 6 (ут.)

Ответ: 6 утят.

Увеличьте:

- 2 на 2
- 5 на 2

Уменьшите:

- 9 на 2
- 3 на 1

Решение задач

на увеличение или уменьшение числа на несколько единиц

Что значит увеличить на…? >

Что значит уменьшить на …? <

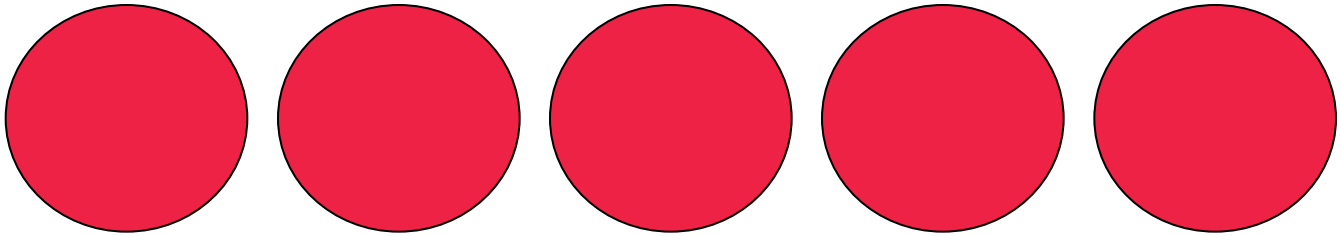

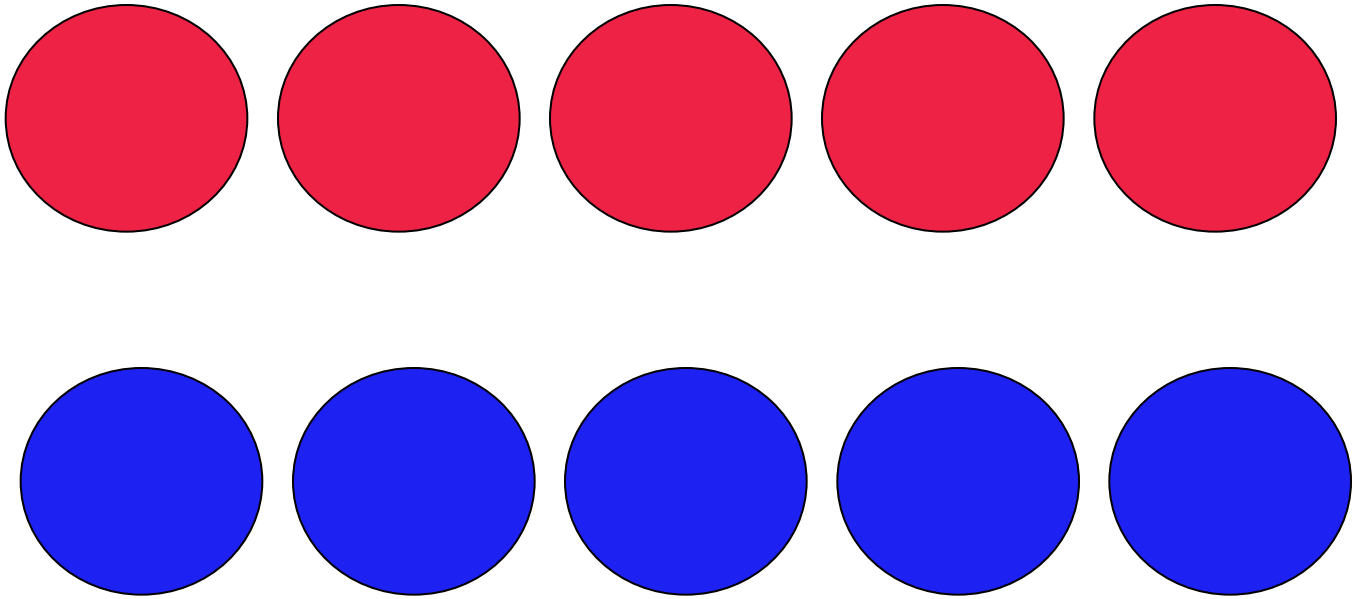

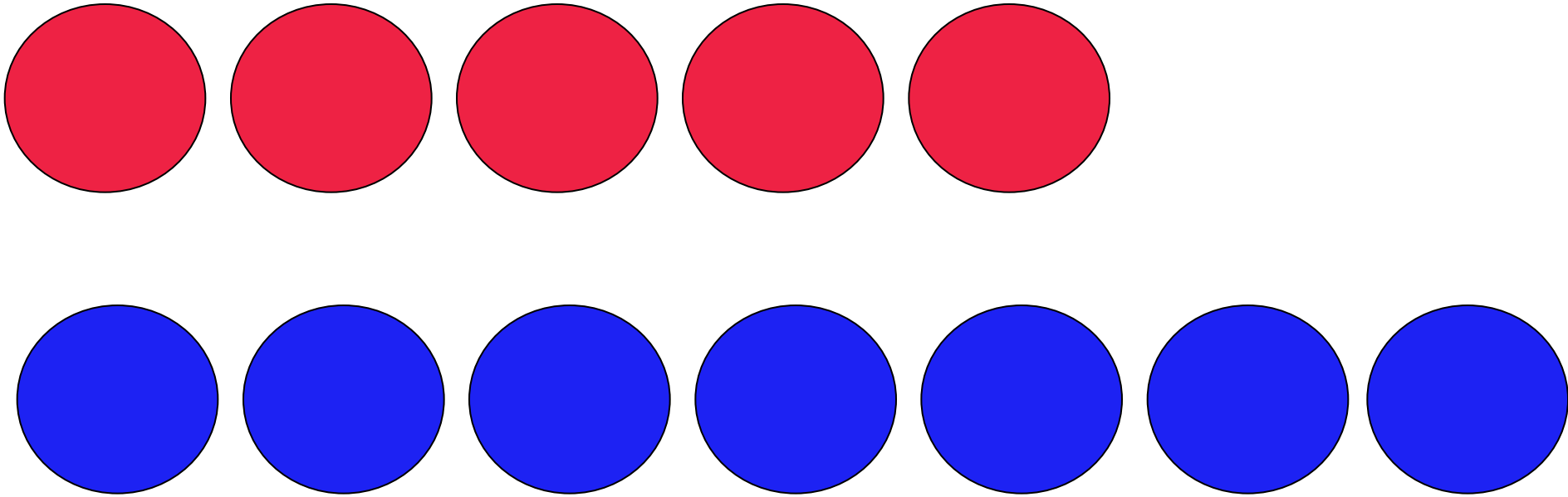

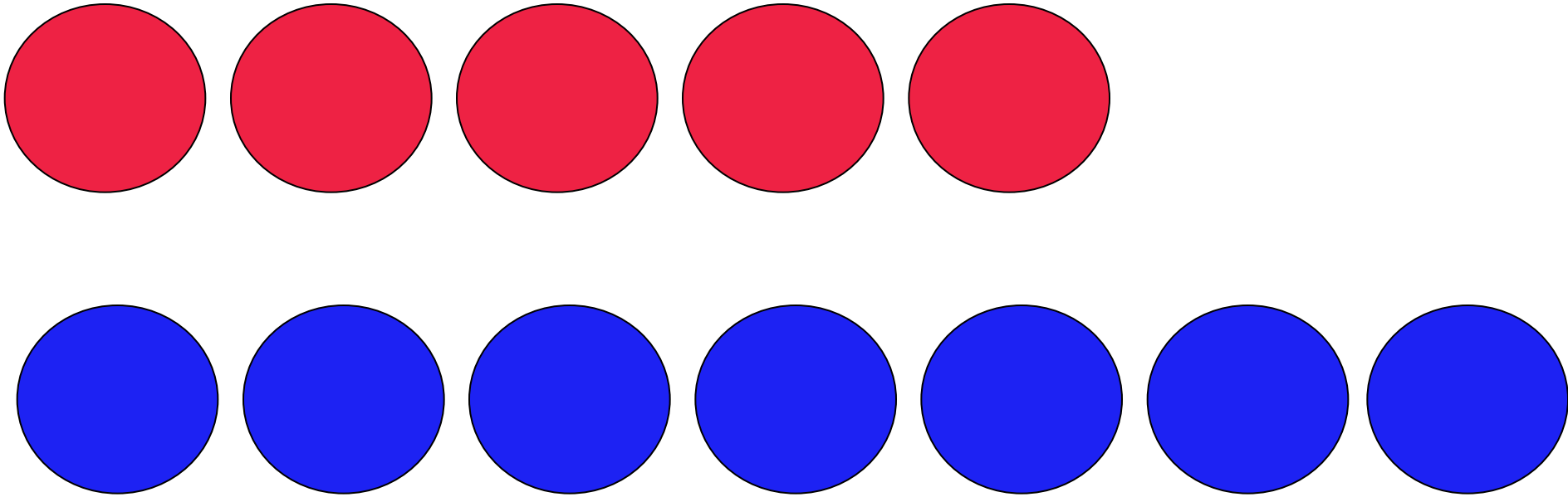

$$5 + 2 = 7$$

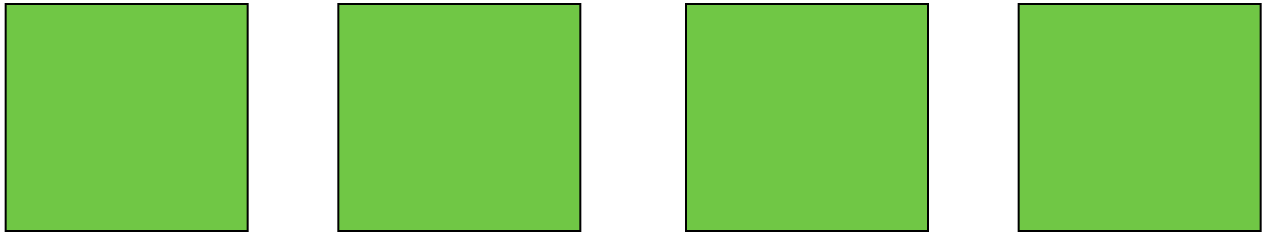

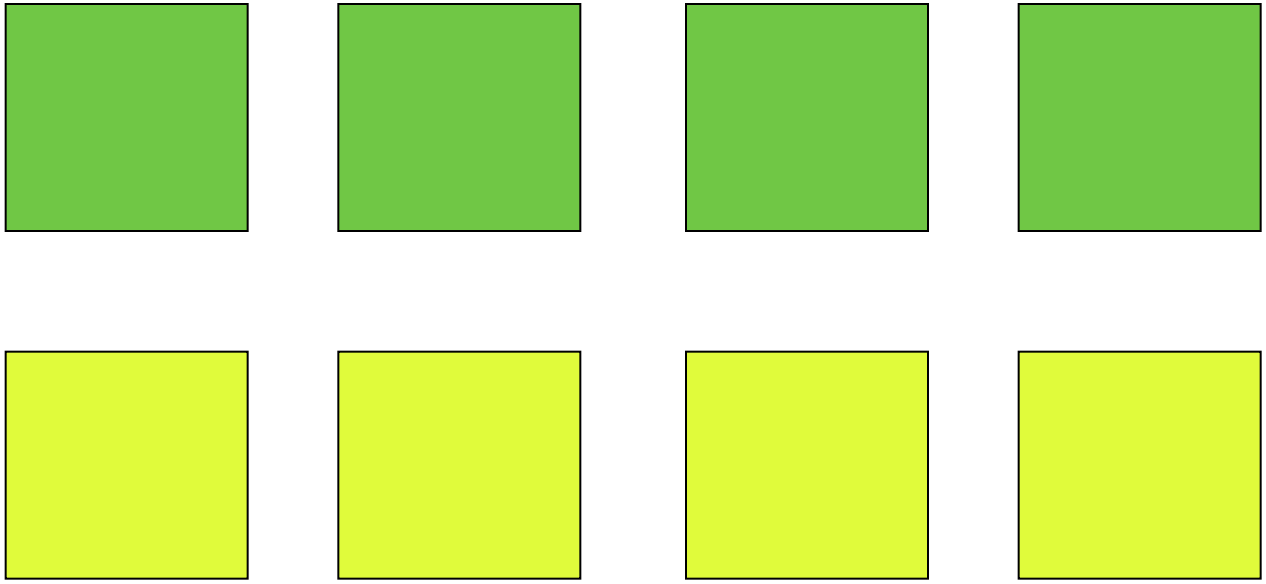

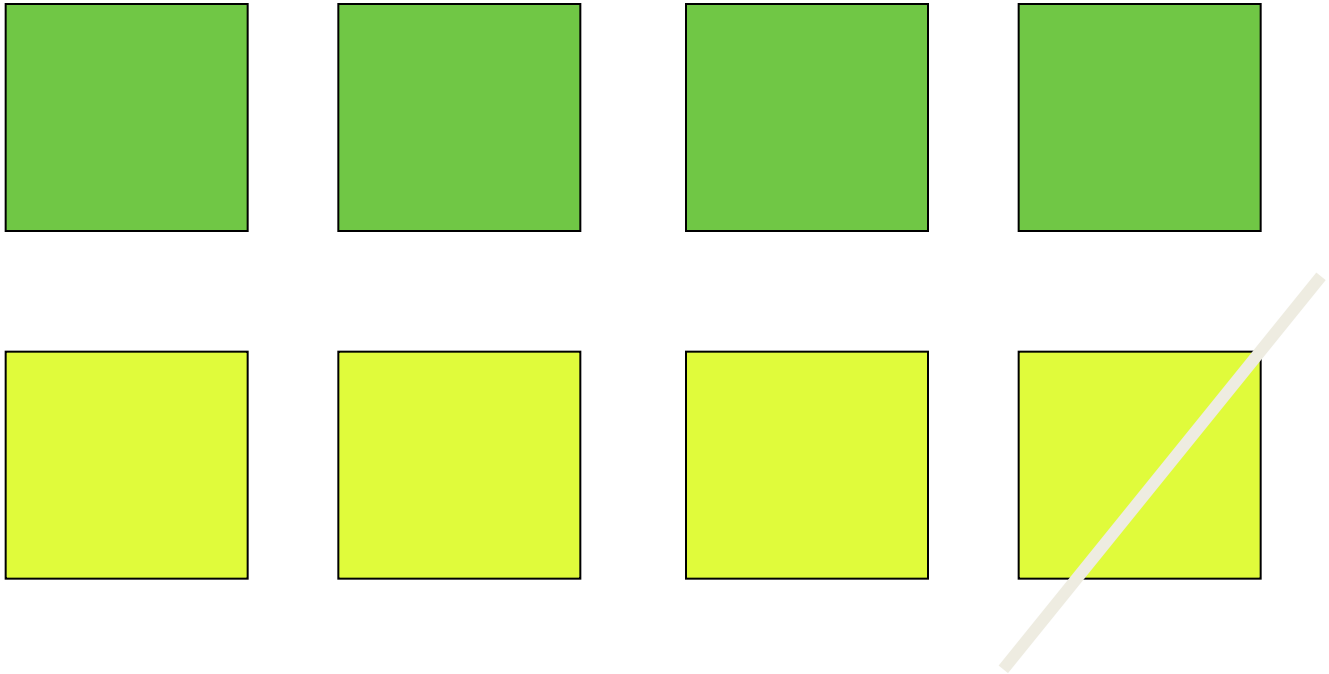

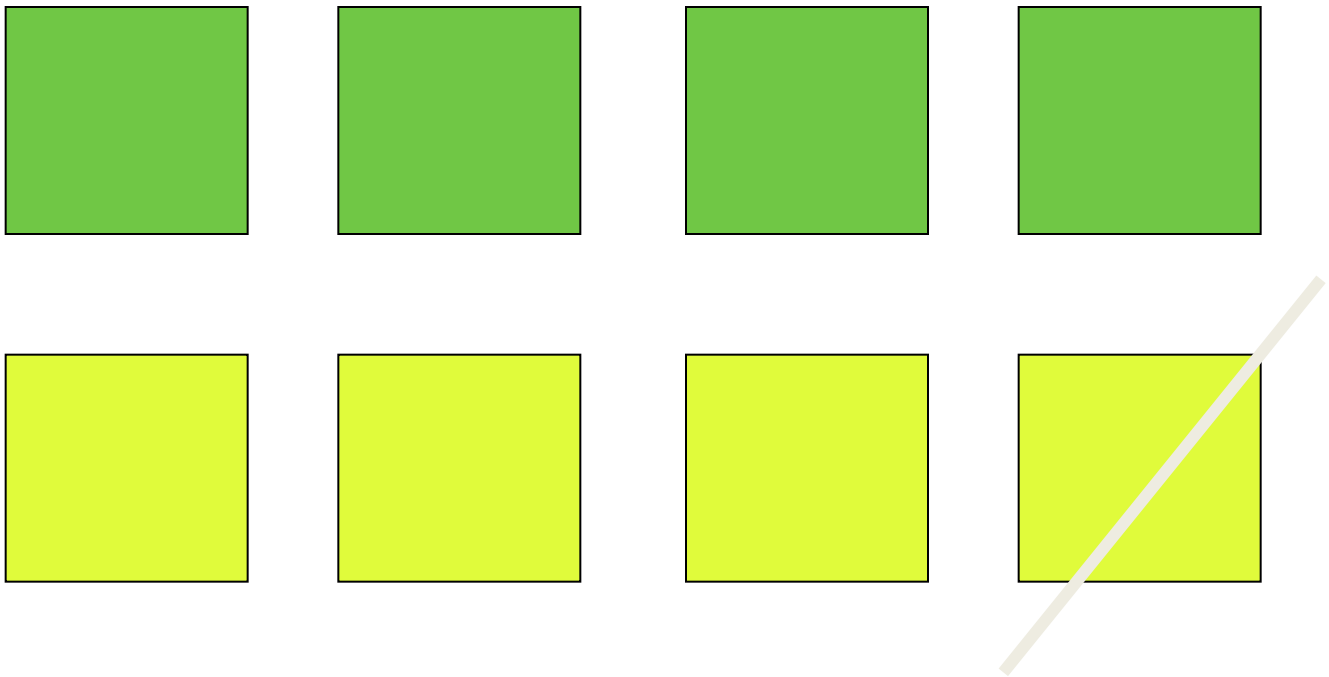

$$4 - 1 = 3$$

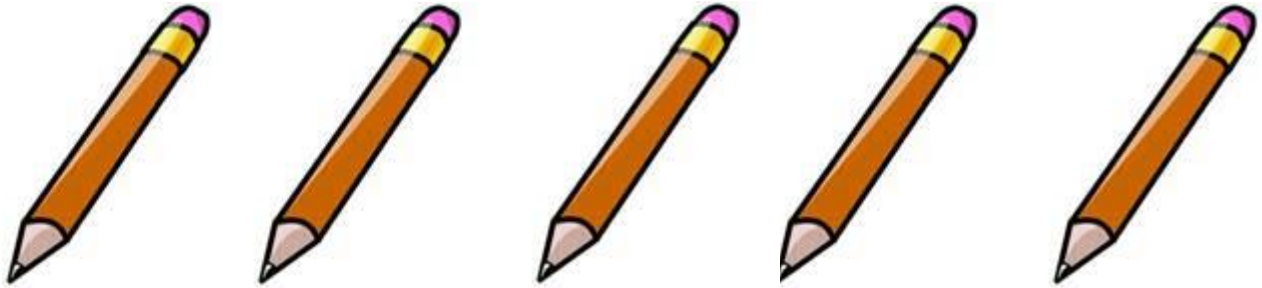

Задача

Условие

Было -

Стало - ? на 2 меньше

Решение

5 – 2 = *3 (к.)*

Ответ: *3 карандаша.*

1 и 3 - Задача 3 (1)

2 и 4 - Задача 3 (2)

Проверяем!

1 в.

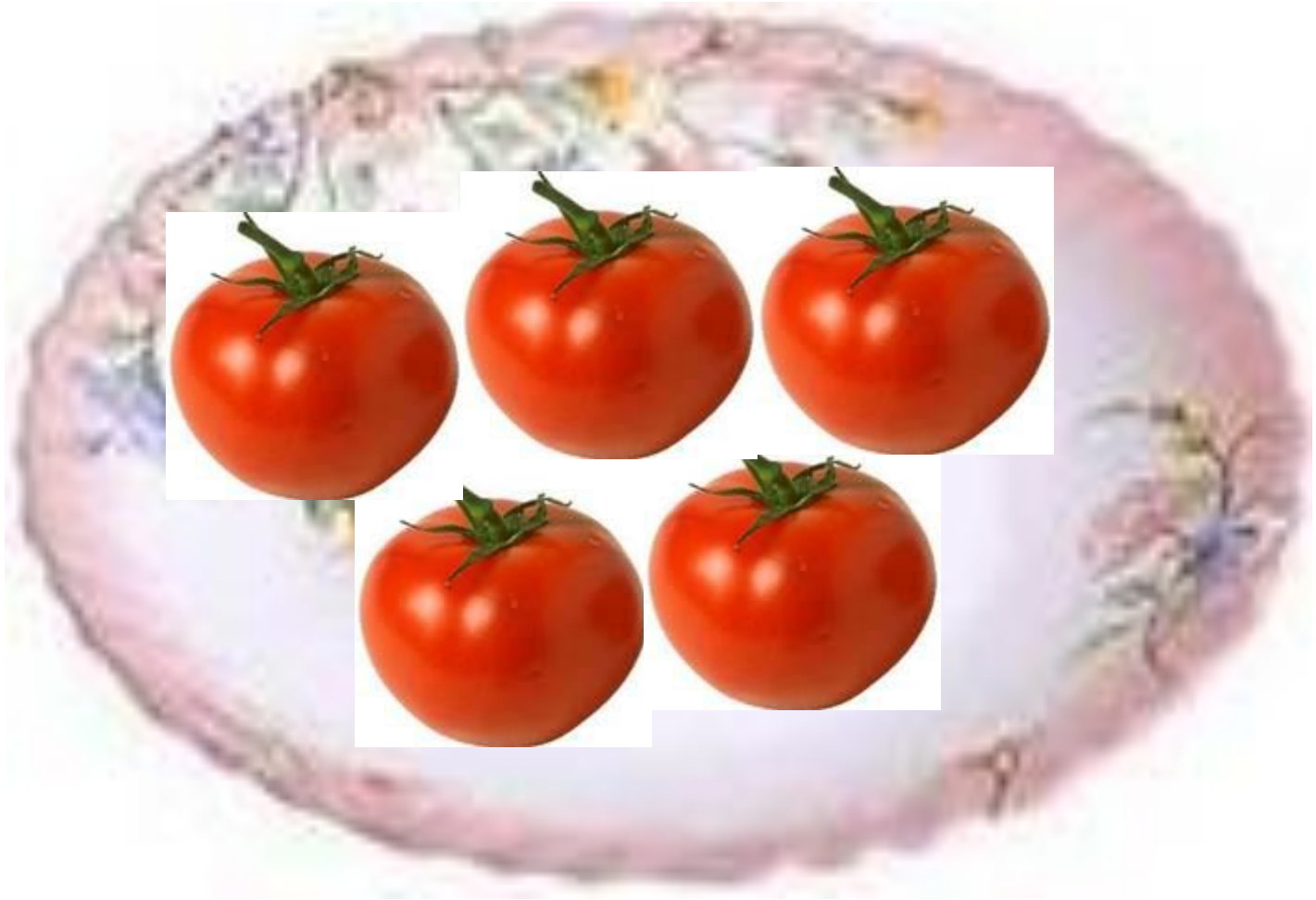

4 + 1 = <u>5 *(п.)*</u>

Ответ: 5 помидоров.

2 в.

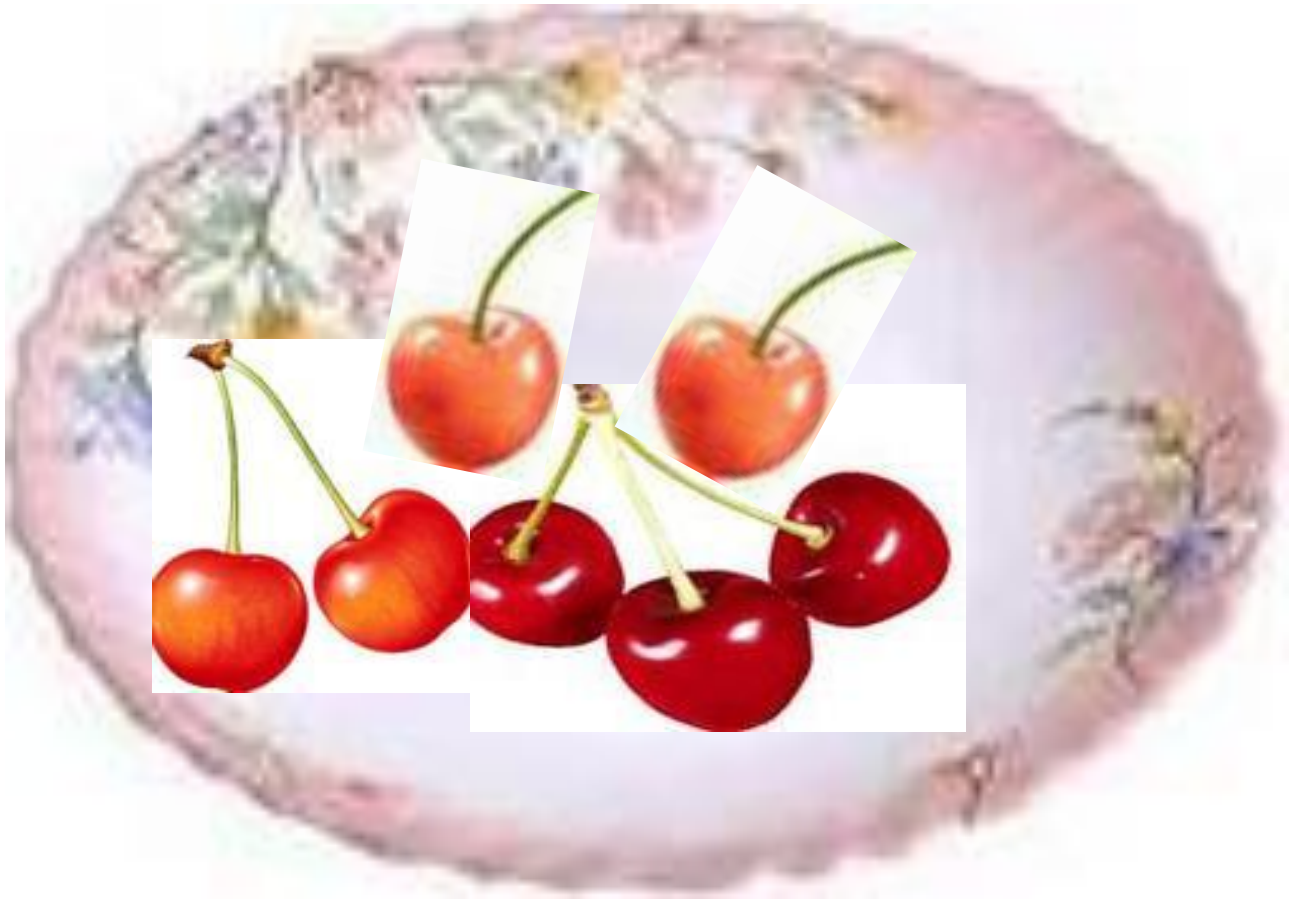

7 – 1 = <u>6 (в.)</u>

Ответ: 6 вишен.

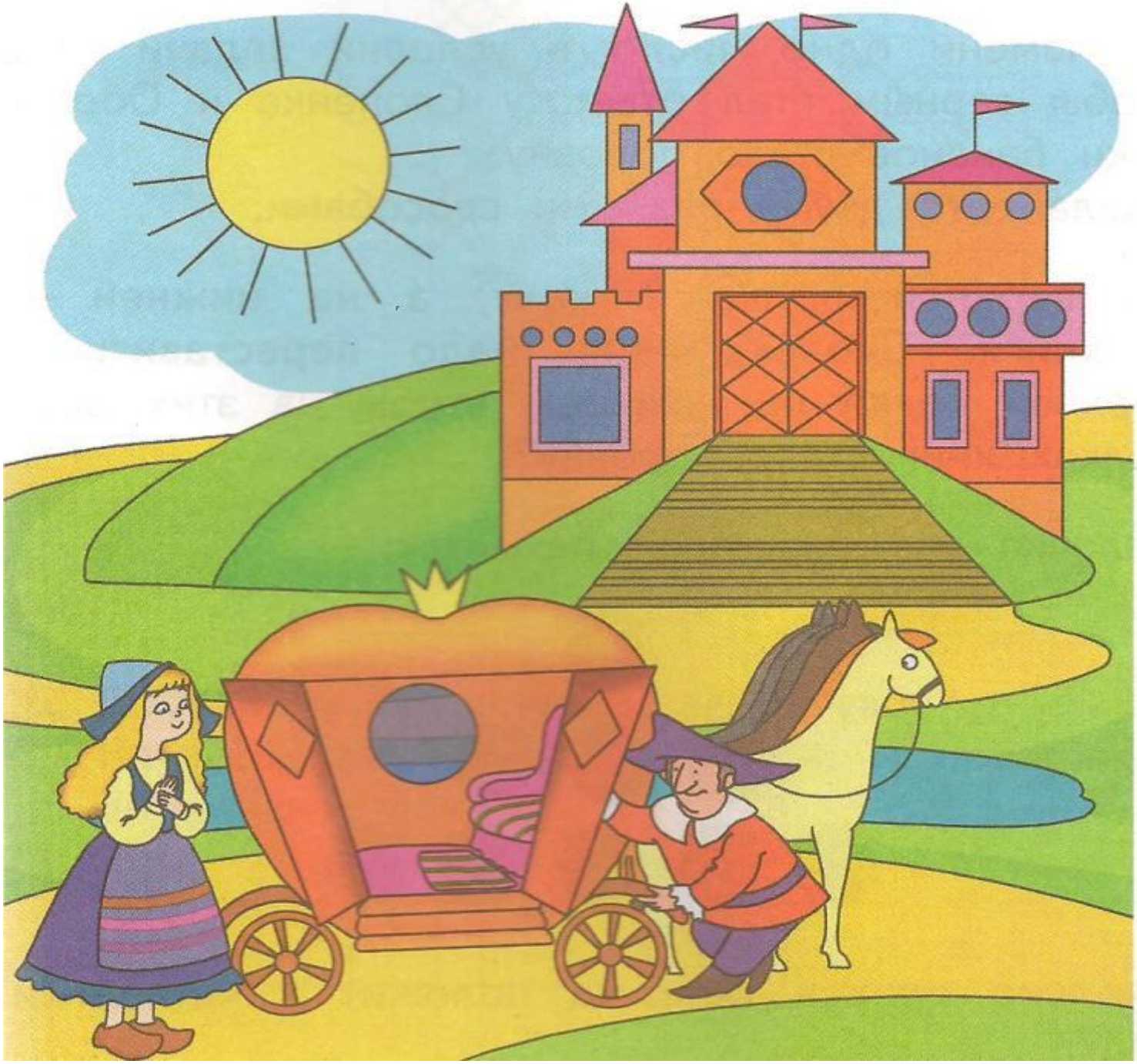

СЕГОДНЯ НА УРОКЕ

Было интересно…

Было трудно…

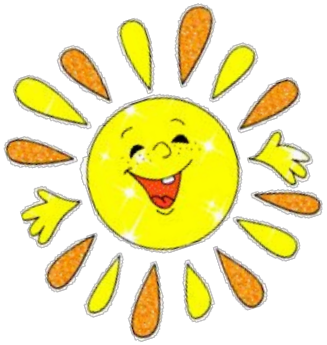

Молодцы !