Таблица умножения (закрепление) 3 класс.

Учитель начальных классов
Нововознесенской основной школы
Трепезаева Юлия Николаевна

г. Очёр февраль *2013* г.

Мы начнём без промедленья
Наш урок на закрепление.
Всё, что знаем повторим,
Задачи трудные решим,
Будем мы работать дружно,
Сделаем всё то, что нужно.

А поможет нам сказка замечательного писателя. Отгадайте…

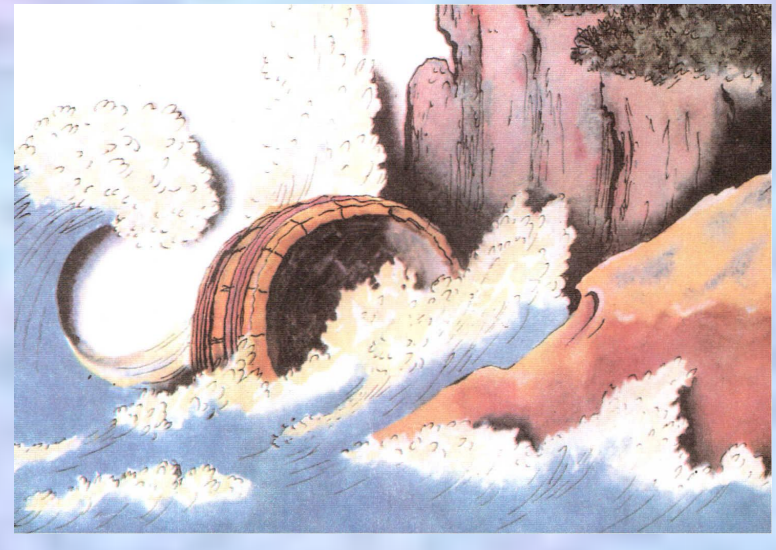

«В синем небе звёзды блещут,
В синем небе волны плещут.
Туча по небу идёт,
Бочка по морю плывёт?...»

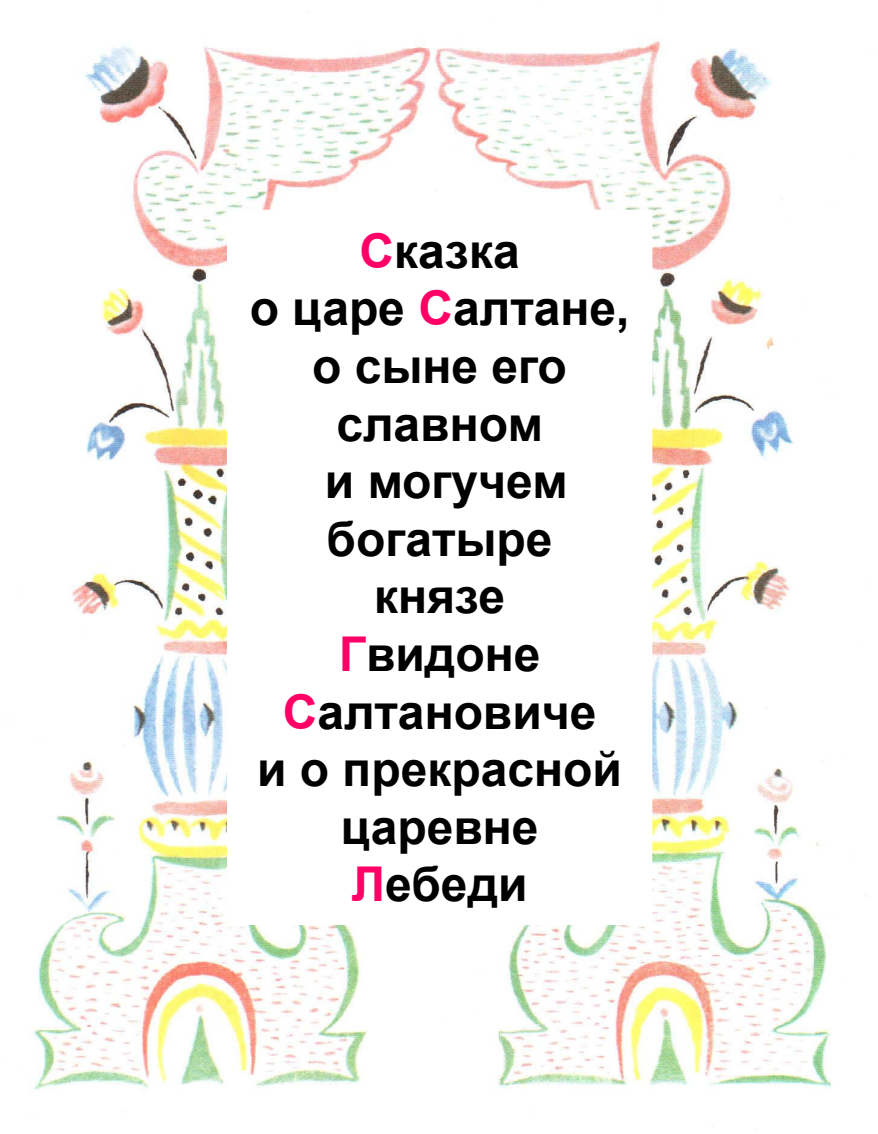

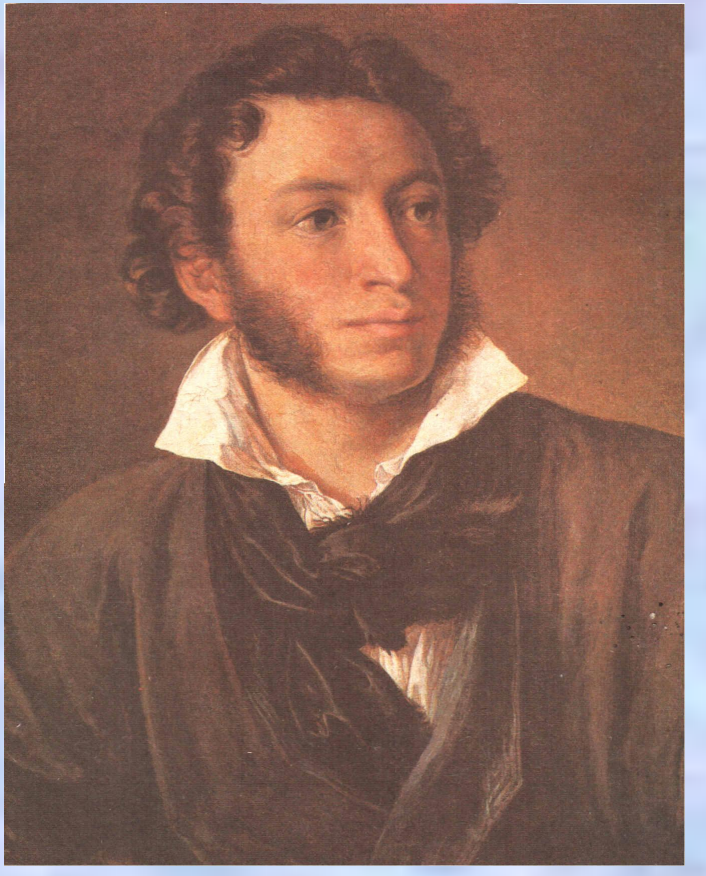

Сказка
о царе Салтане,
о сыне его
славном
и могучем
богатыре
князе
Гвидоне
Салтановиче
и о прекрасной
царевне
Лебеди

А.С.Пушкин

Начинаем наше путешествие

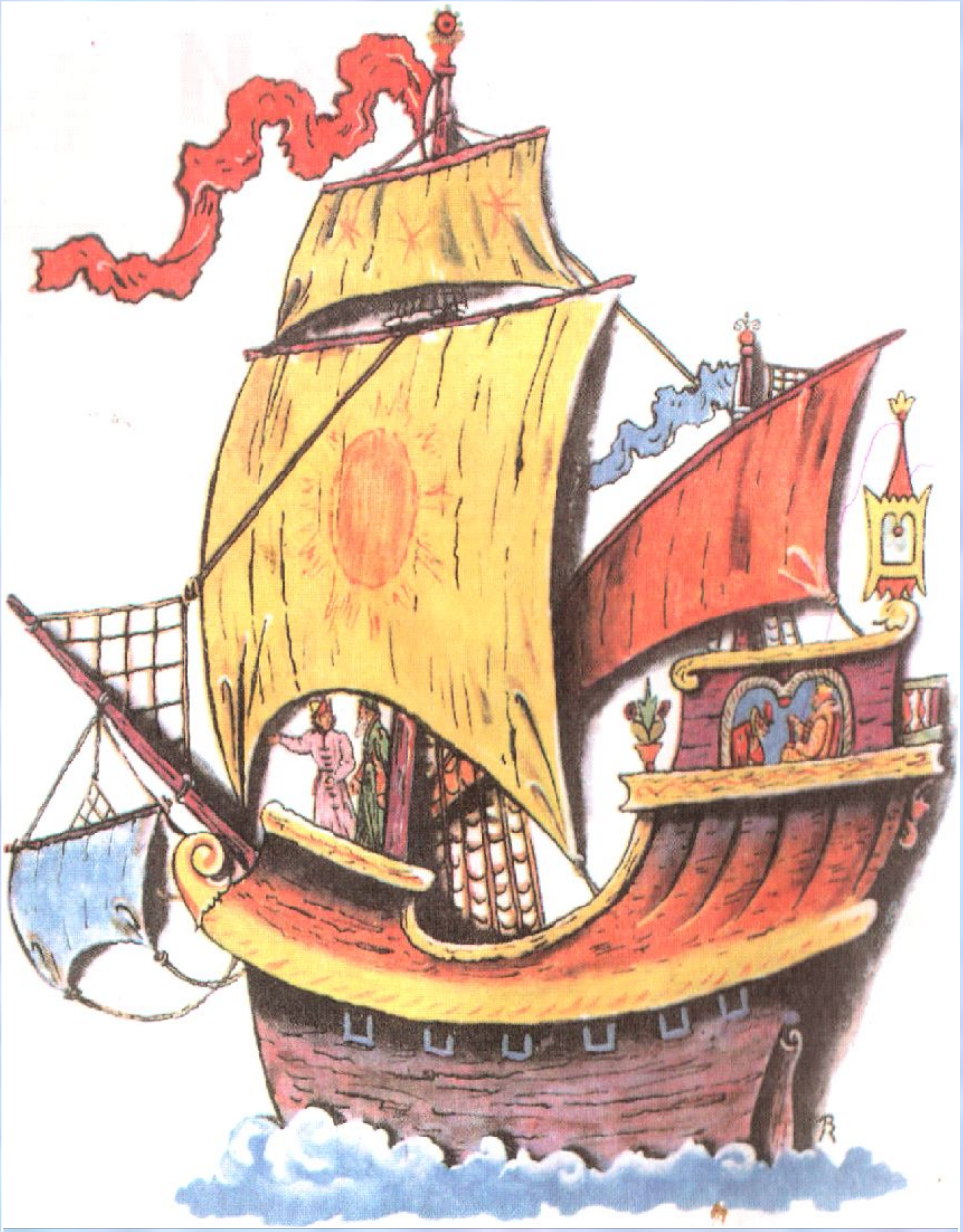

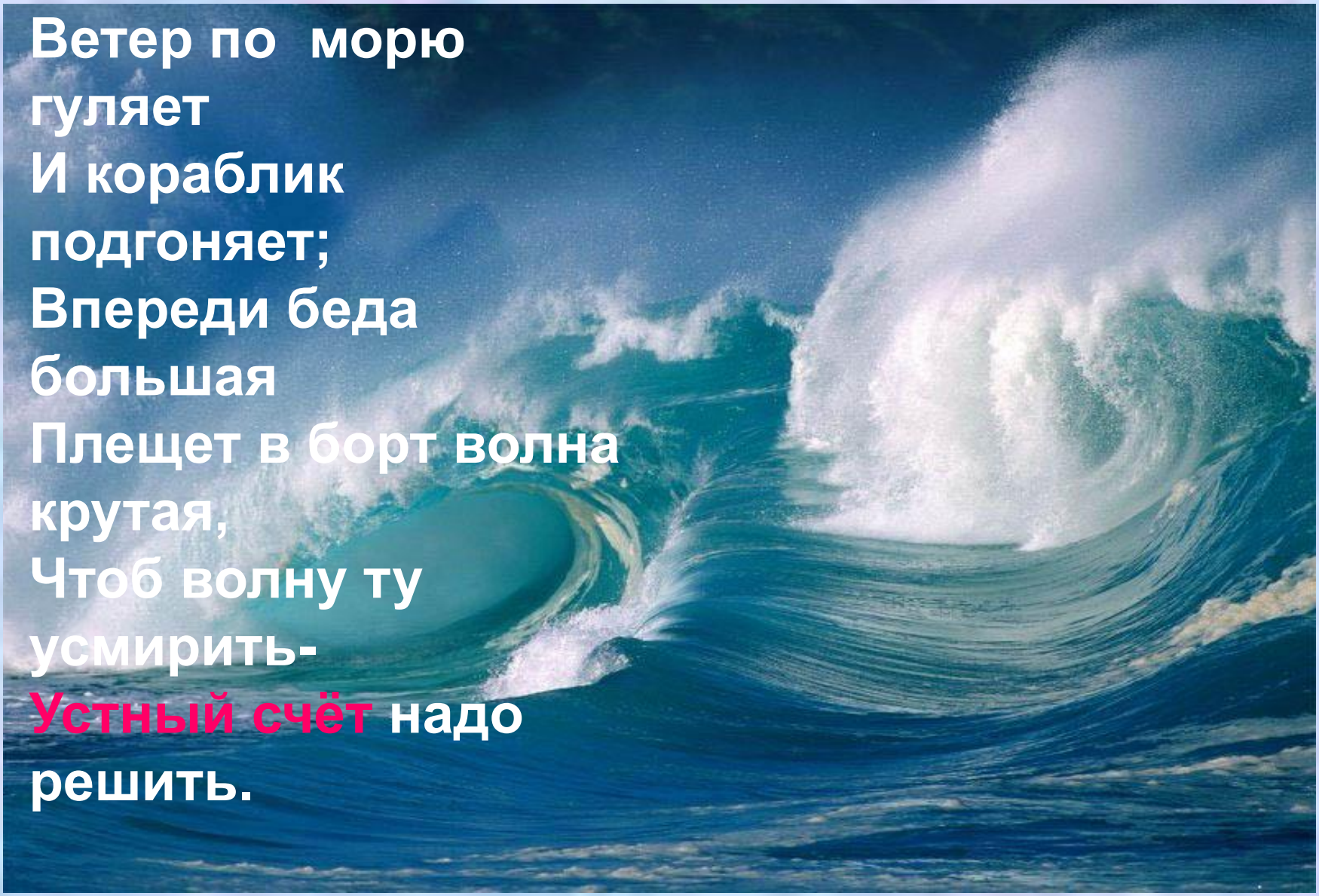

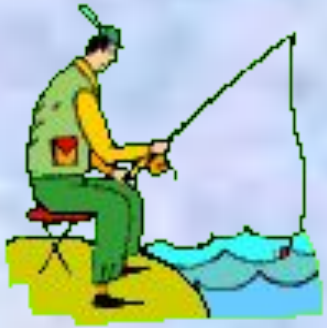

Ветер по морю гуляет
И кораблик подгоняет;
Впереди беда большая
Плещет в борт волна крутая,
Чтоб волну ту усмирить-
Устный счёт надо решить.

Рыбалка

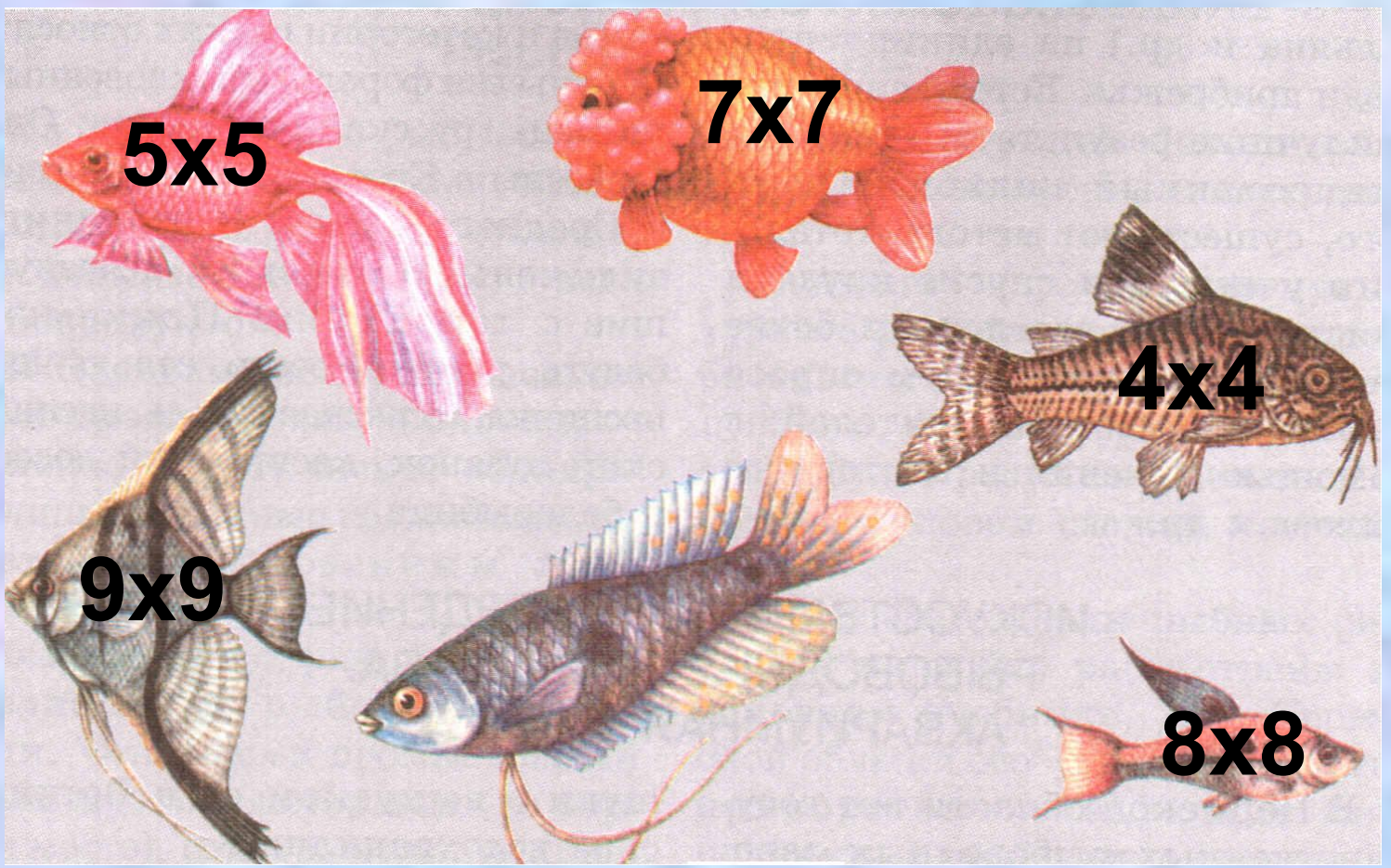

Магические квадраты

28	20	12
		22

21		23
	24	
		27

Магические квадраты

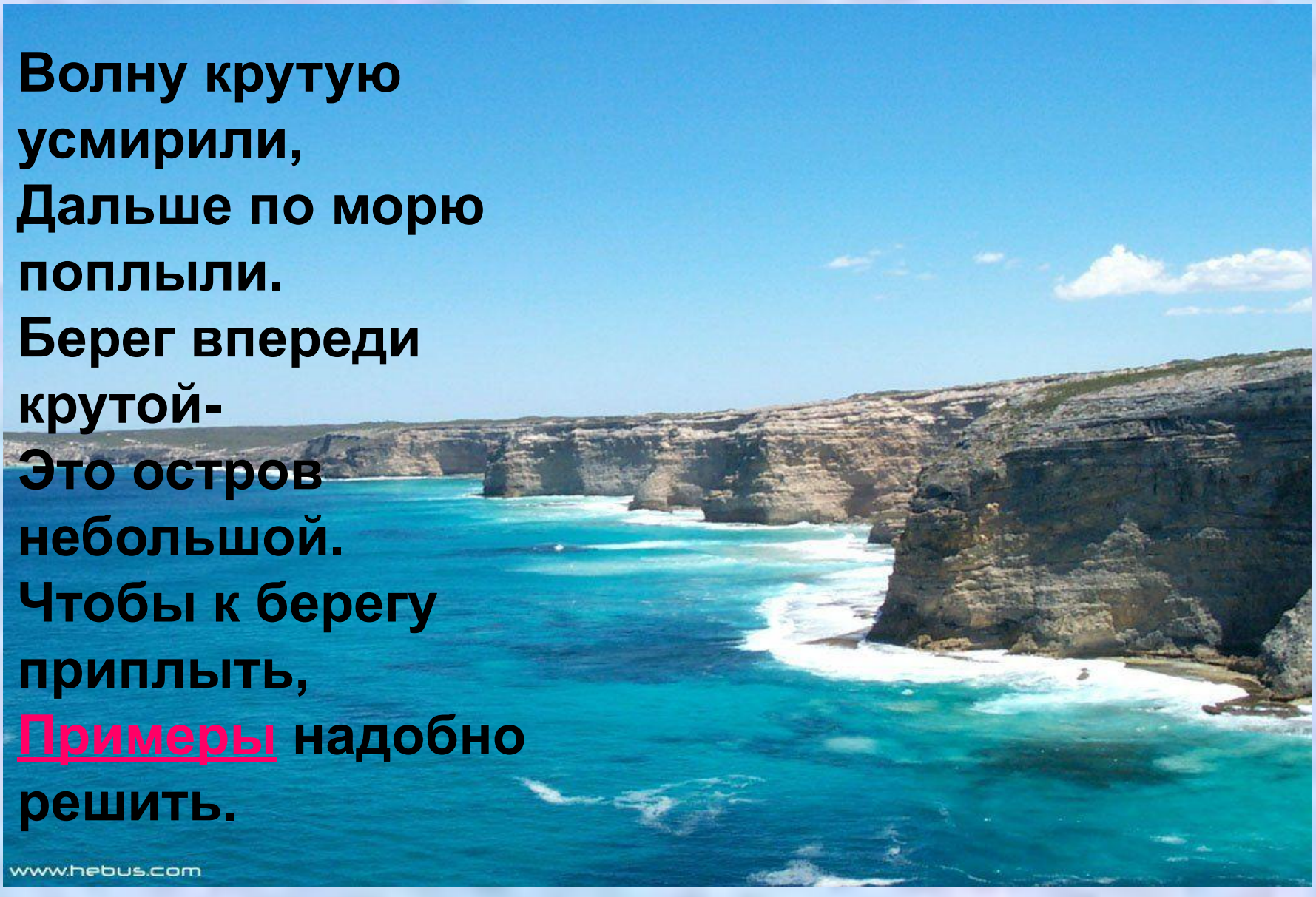

Проверь себя…

18	16	26
28	20	12
14	24	22

21	28	23
26	24	22
25	20	27

Волну крутую
усмирили,
Дальше по морю
поплыли.
Берег впереди
крутой-
Это остров
небольшой.
Чтобы к берегу
приплыть,
Примеры надобно
решить.

Примеры

72-32:4	64-16:8+8	9x(13-6)
36+16:2	64-16:(8+8)	6x(27-20)
68-24:3	(64-16):8+8	10:(30-25)

Вот на берег мы сошли,
И задачи тут нашли…
Ну-ка быстренько ребятки,
Запишите всё в тетрадки

Задача 1

Задача 2

Задача 3

Задача 1

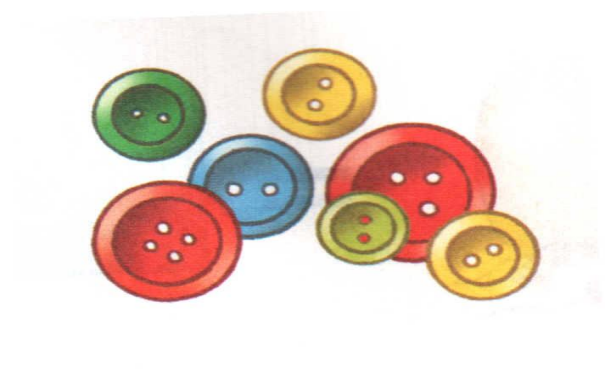

На каждое детское пальто пришивают 3 пуговицы. Сколько пуговиц нужно пришить на 8 таких пальто? на 9 пальто? на 10 пальто?

Задача 2

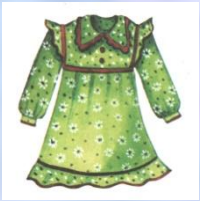

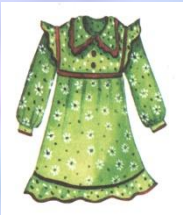

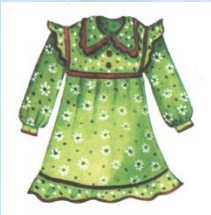

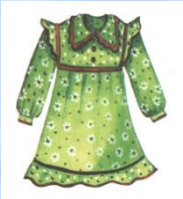

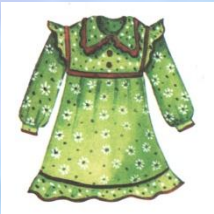

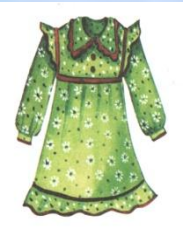

В куске 25 м ткани. Хватит ли этой ткани, чтобы сшить 6 платьев? Сколько метров ткани останется, если расходовать на каждое платье по 3 м? по 4 м? по 5м?

Задача 3

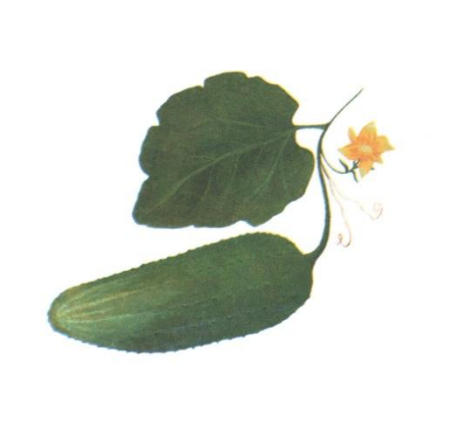

В овощной киоск привезли 8 ящиков огурцов, по 10кг в каждом. До обеденного перерыва продали 54кг. Сколько килограммов огурцов осталось?

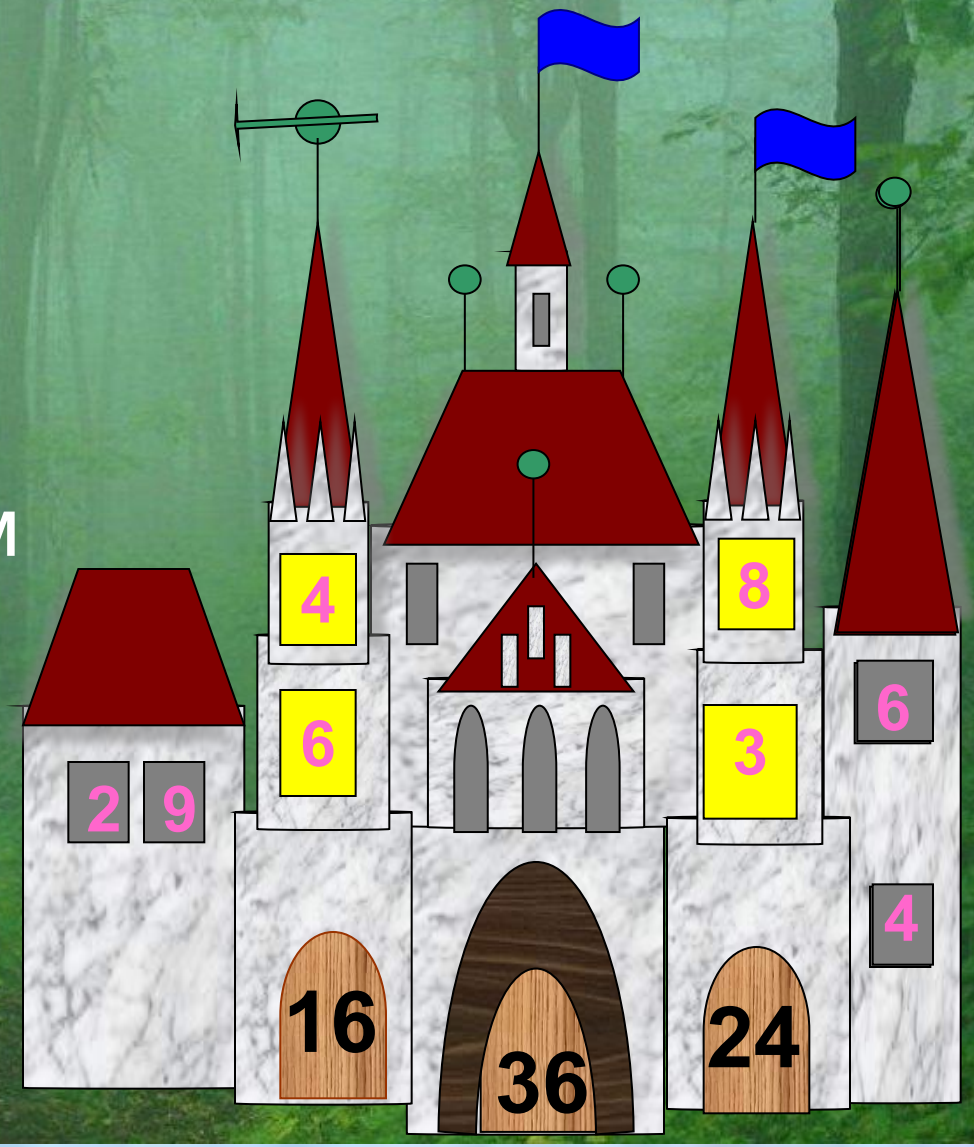

Мы по острову пошли
И на терем набрели.
Ну, а в тереме том глядь,
Окон всех не сосчитать.

Окна быстро сосчитали,
Ну, а в терем не попали.
Стража только тех пускает
Кто пропуски в примерах
заполняет.

Заполни пропуски

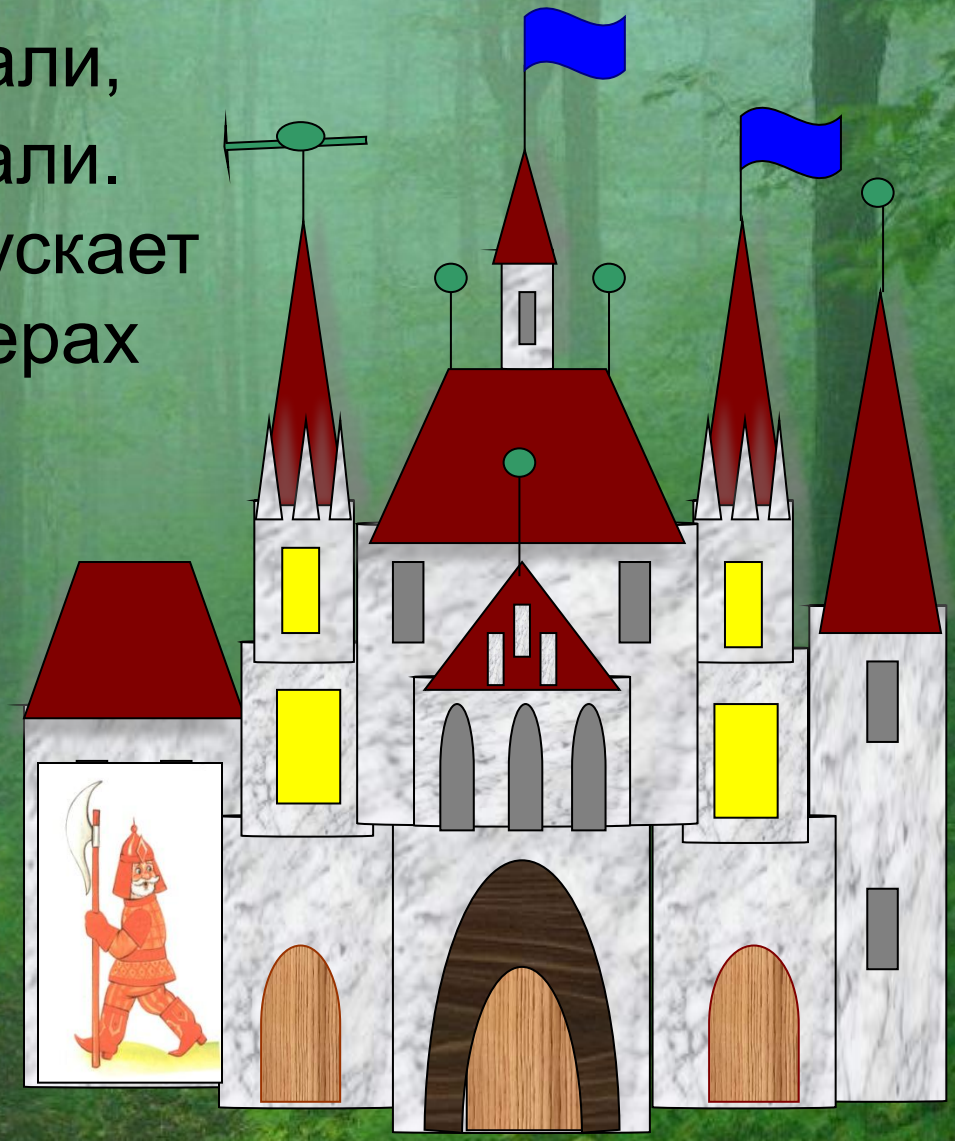

Заполни пропуски

8м=…см

50см=…дм

70мм=…см

4м 9дм=…дм

3дм 4см=…см

9см 6мм=…мм

Вот и в терем мы попали
Вот что в тереме узнали…
Белка здесь живёт ручная,
Да затейница какая.
Белка песенки поёт,
Да орешки всё грызёт.
Попробуем и мы грызть орешки…

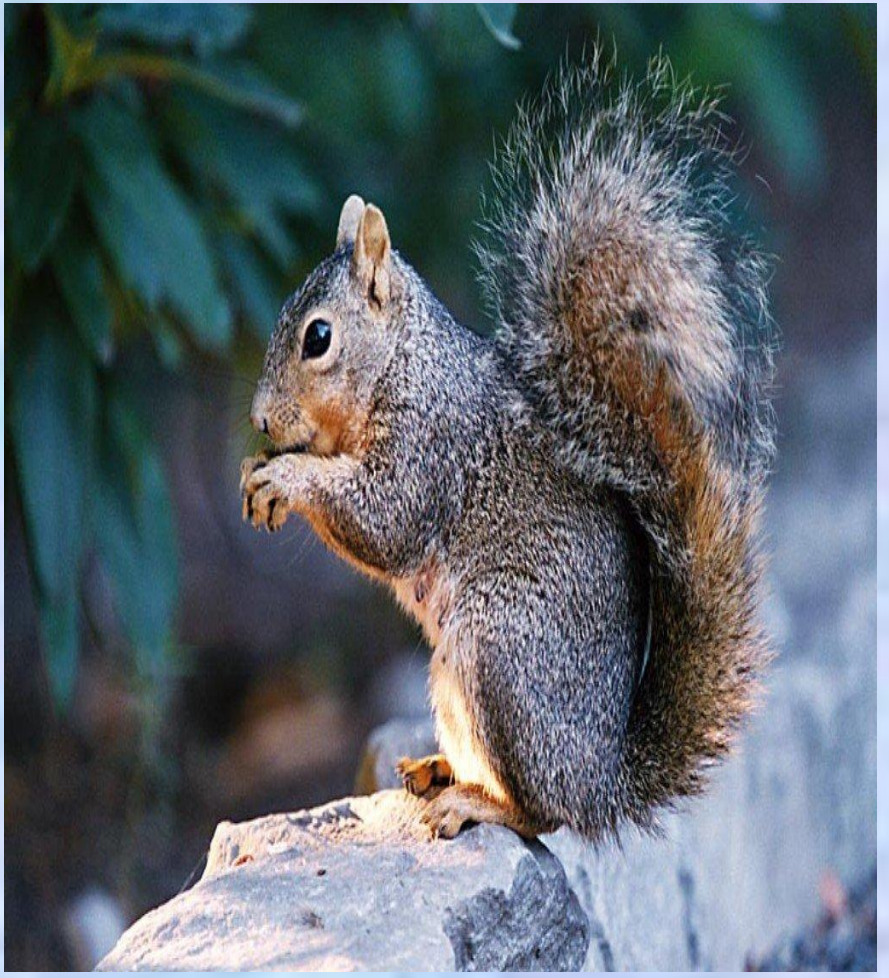

Орешки

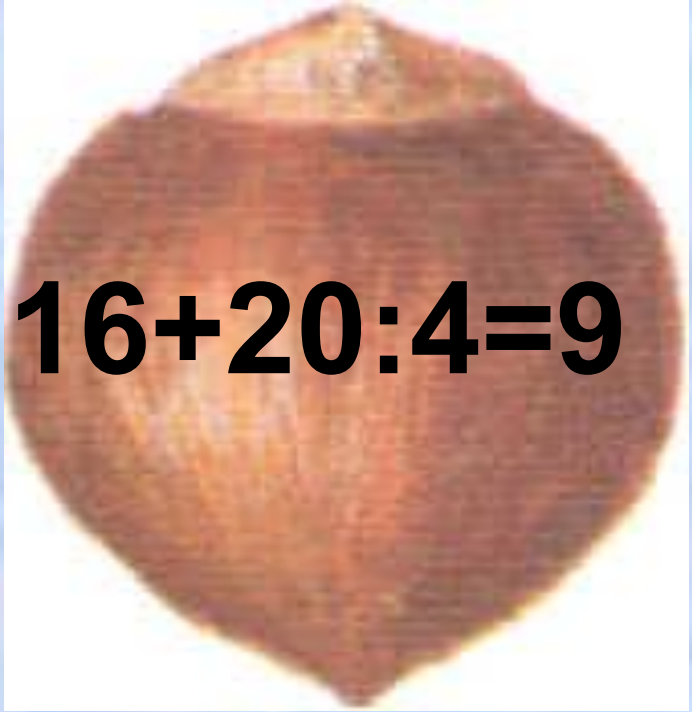

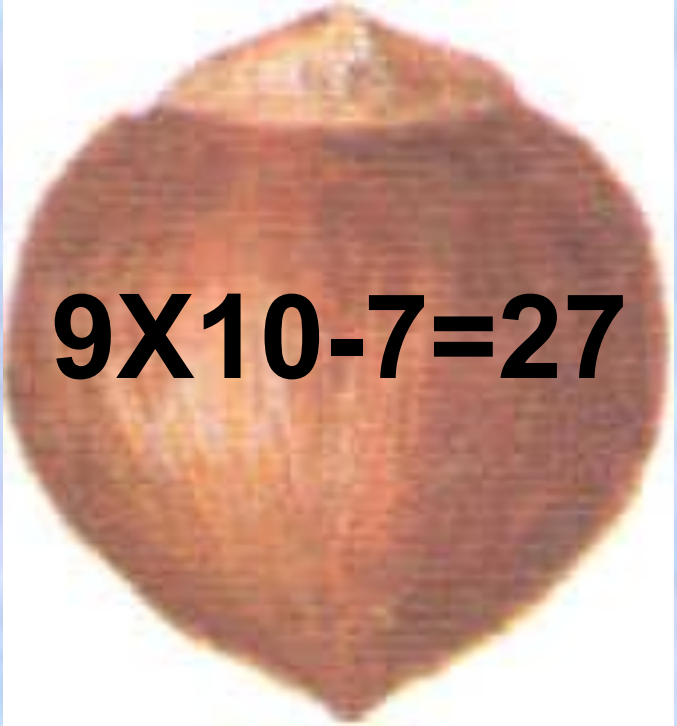

Расставь скобки так, чтобы равенства были верными:

Орешки

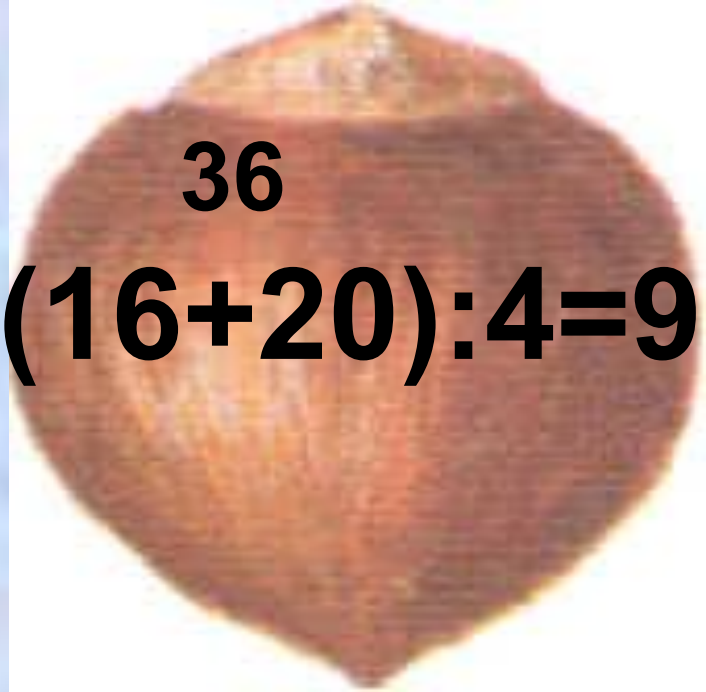

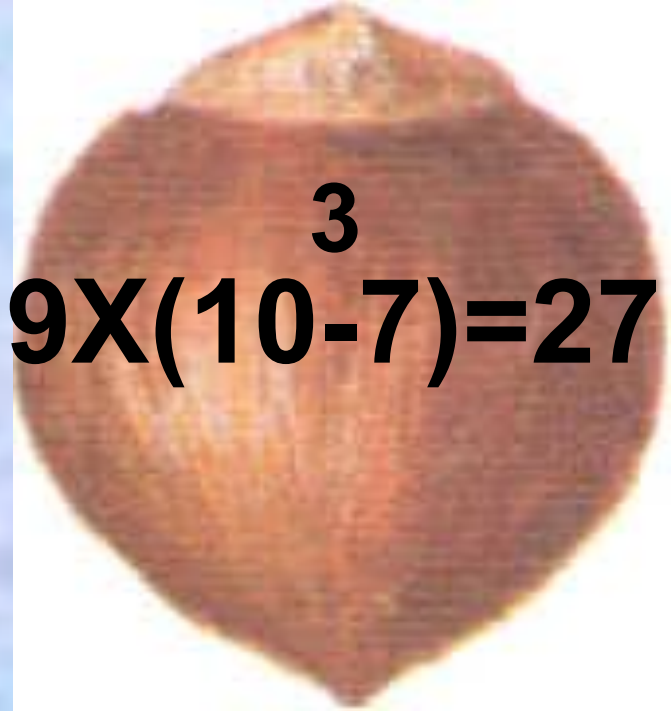

Проверь себя…

Чудо остров осмотрели,
На корабль мы сесть хотели.
Ну, а стража вот так да,
Не пускает нас сюда.

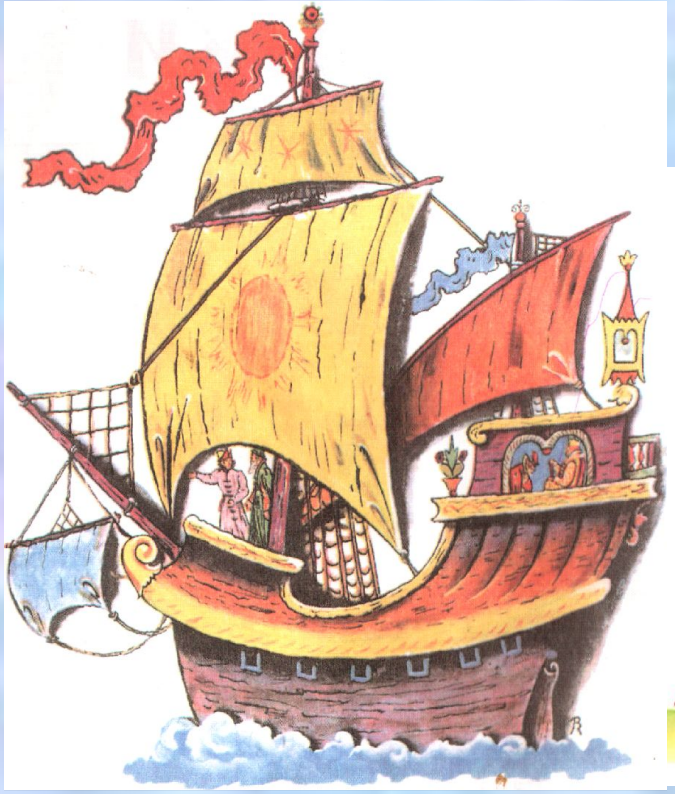

Запиши домашнее задание

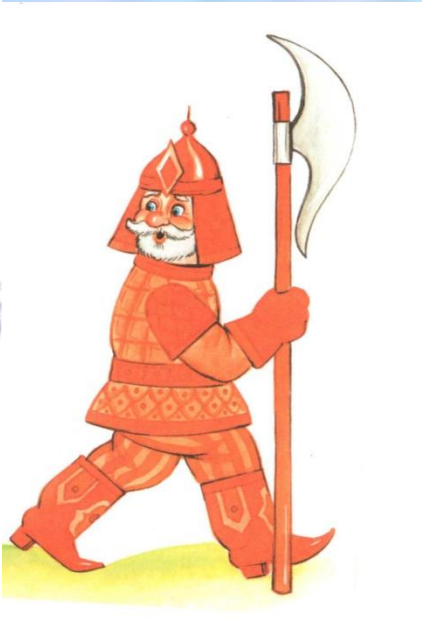

Стража предлагает нам
Записать задание на дом…

с.80 №7

Наше путешествие подошло к концу. Спасибо за работу на уроке. Молодцы!

Информационные источники

- Животные Прикамья:Учебное пособие.-Пермь: «Книжный мир», 2001
- Математика. Учеб. для 3 кл.нач.шк. В 2 ч.Ч.1.(Первое полугодие)М.И.Моро, М.А.Бантова,Г.В.Бельтюкова и др.-М.:Просвещение, 2003
- Сказки .А.С.Пушкин.-М.:ООО «Росмэн-Издат», 2000
- Я учусь считать.(Обучающая игра) С.Е.Гаврина,Н.Л. Кутявина и др. ЗАО «Росмэн-Пресс», 2005