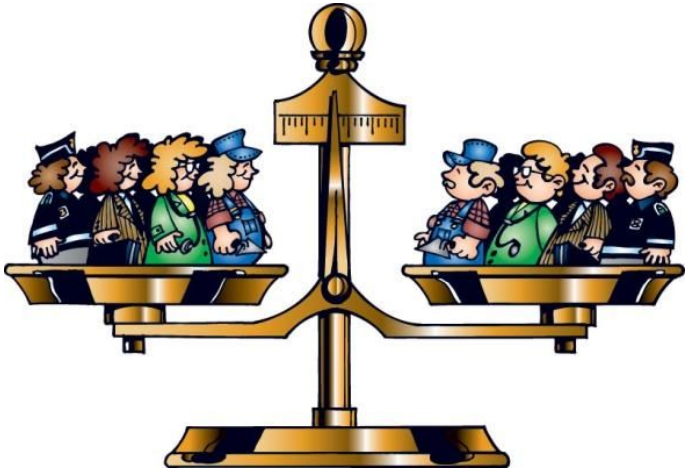

Масса Килограмм
Математика, 1 класс

Разбейте фигуры на2 группы

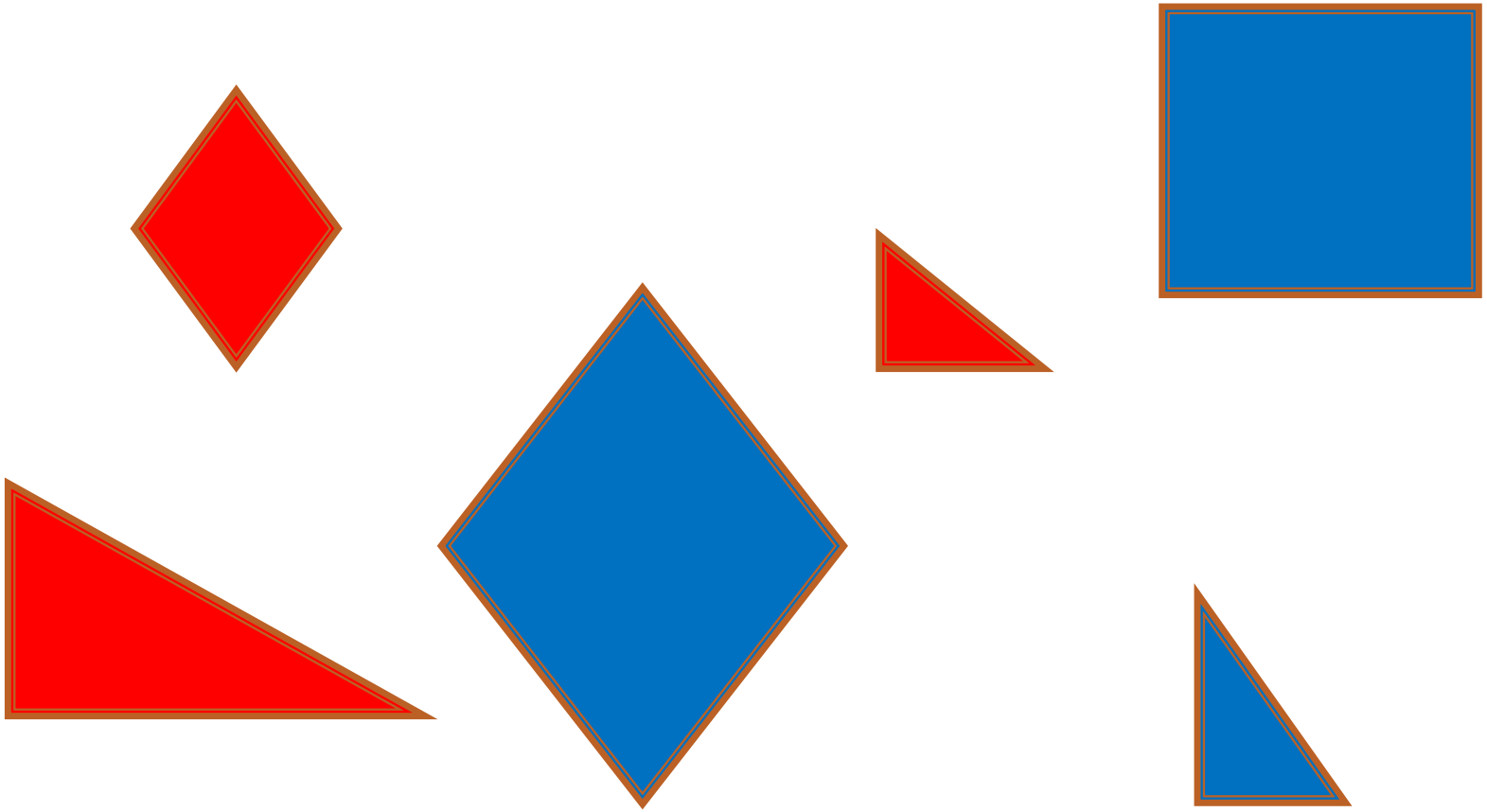

По цвету

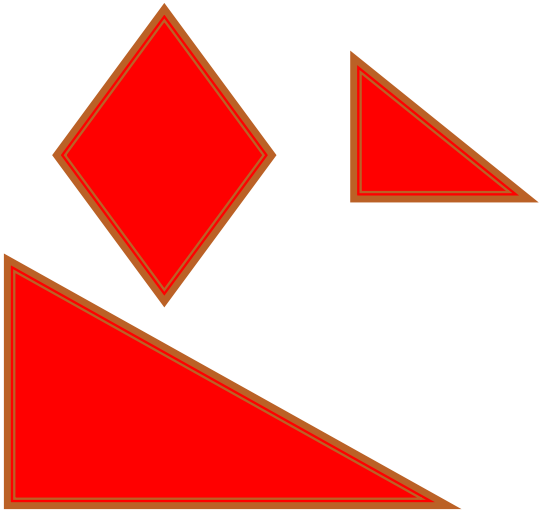

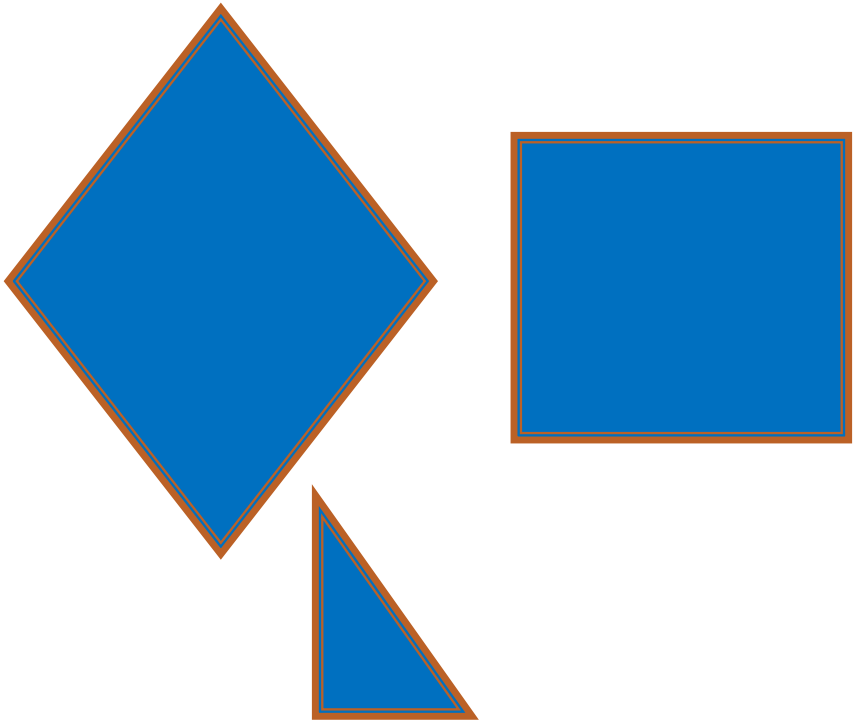

По форме

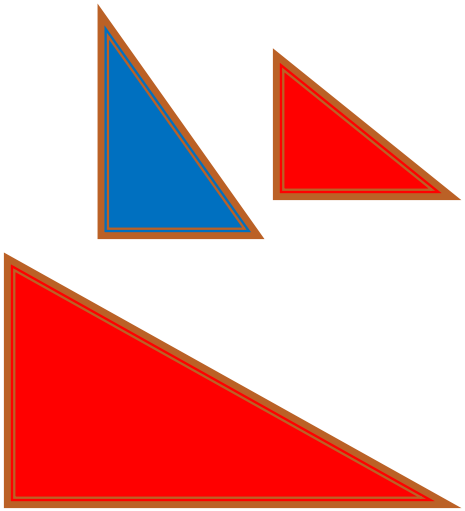

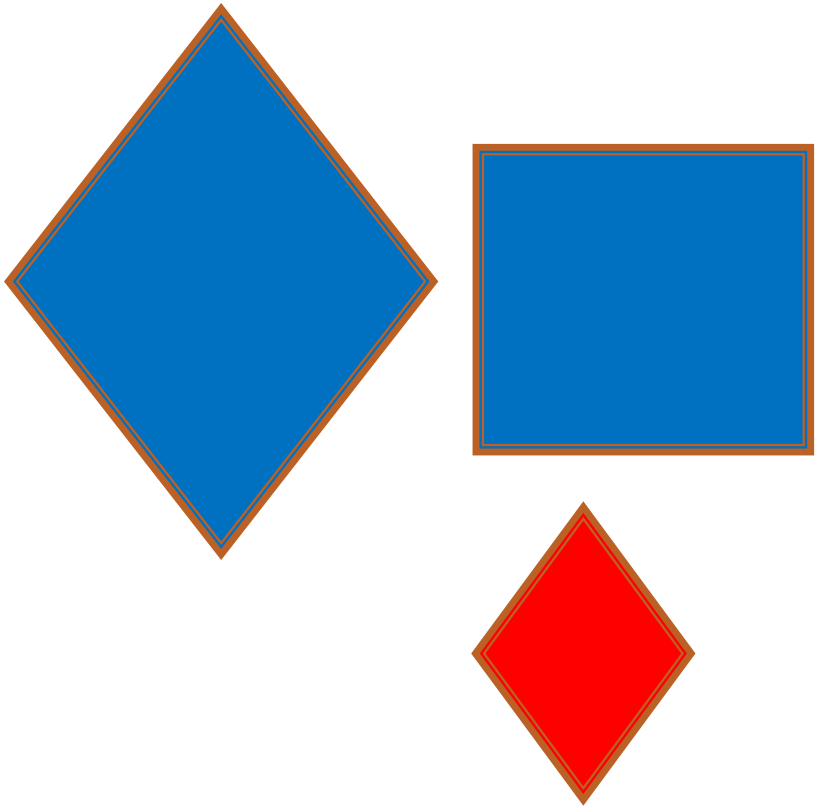

По размеру

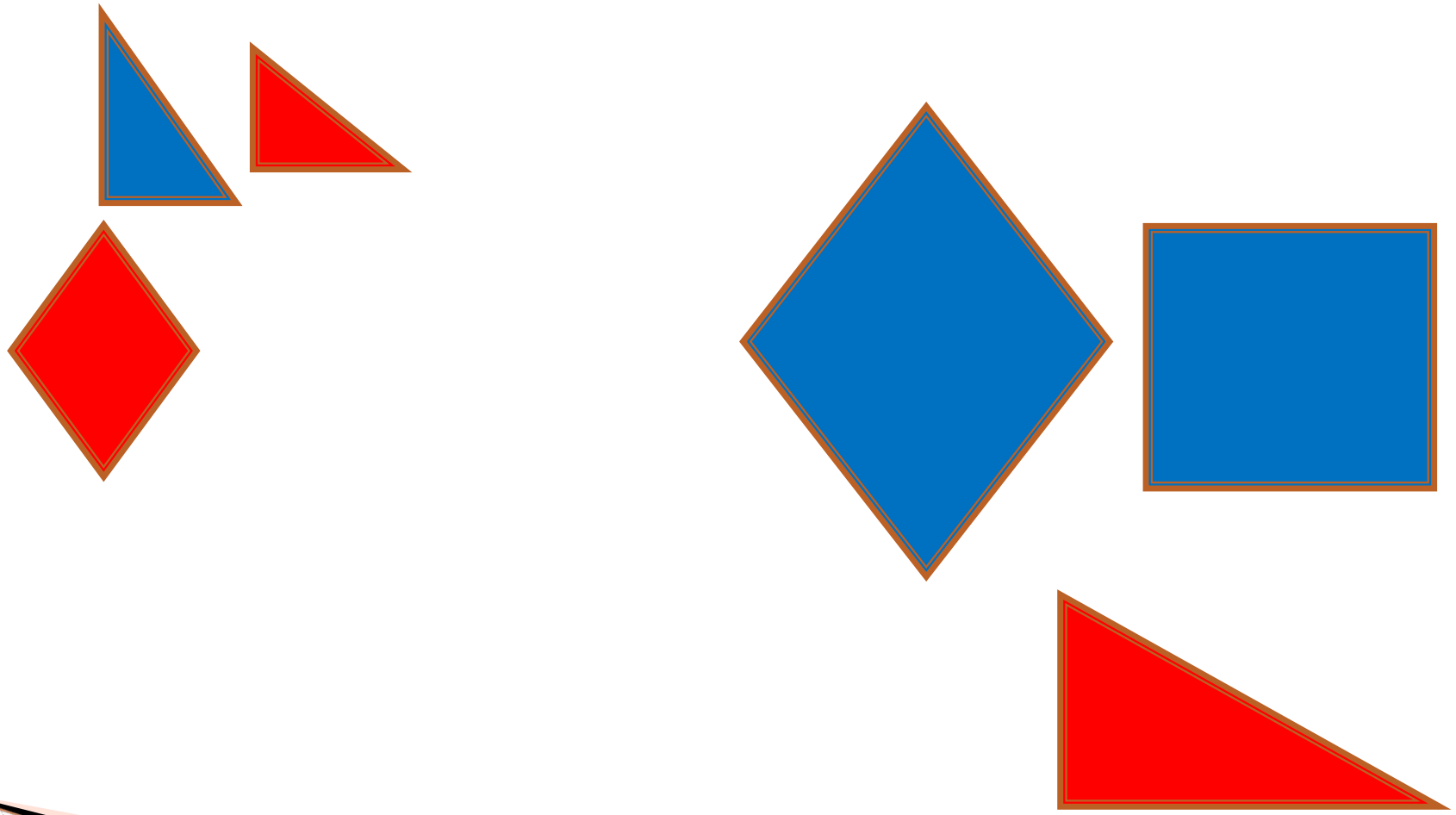

МАССА

- **Величина – это то, что можно измерить, и результат измерения выразить числом.**

Какой предмет «лишний»?

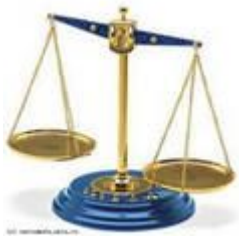

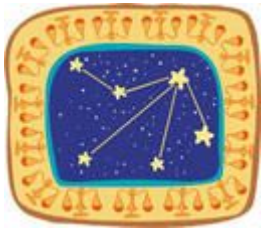

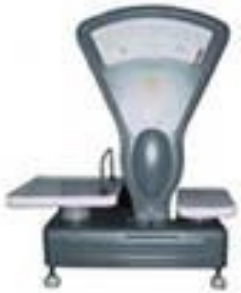

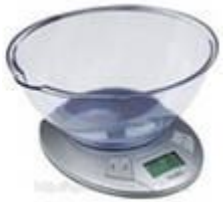

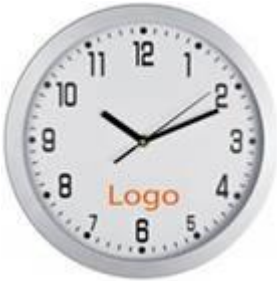

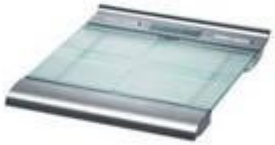

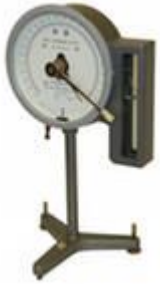

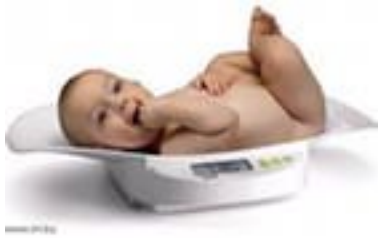

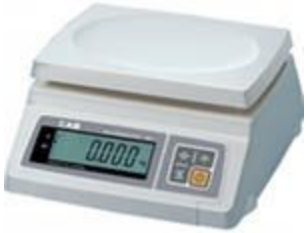

Найди массу ореха

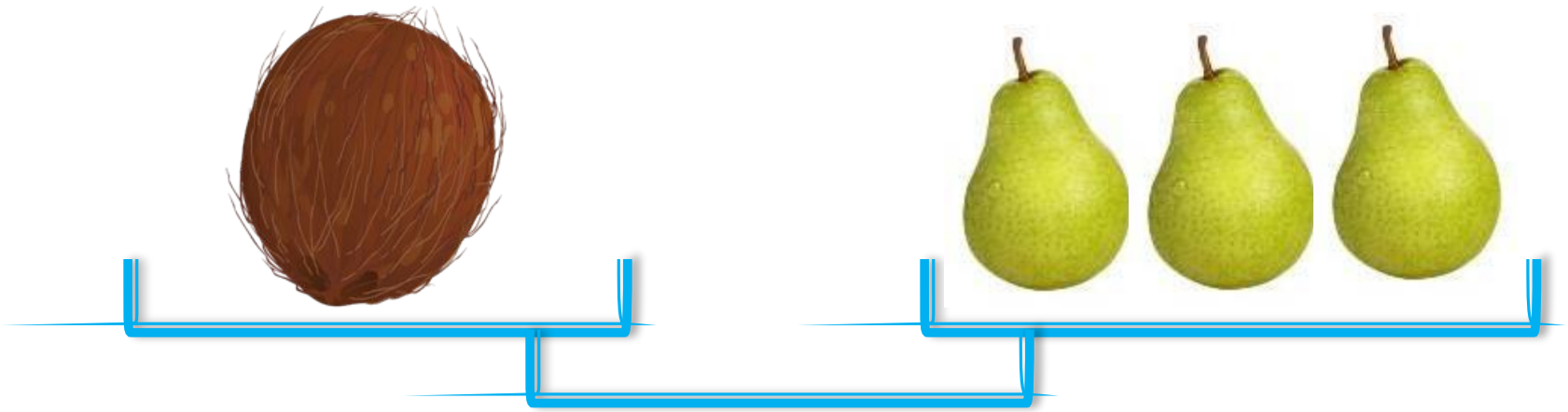

1ОРЕХ=3ГРУШАМ

Найди массу ореха

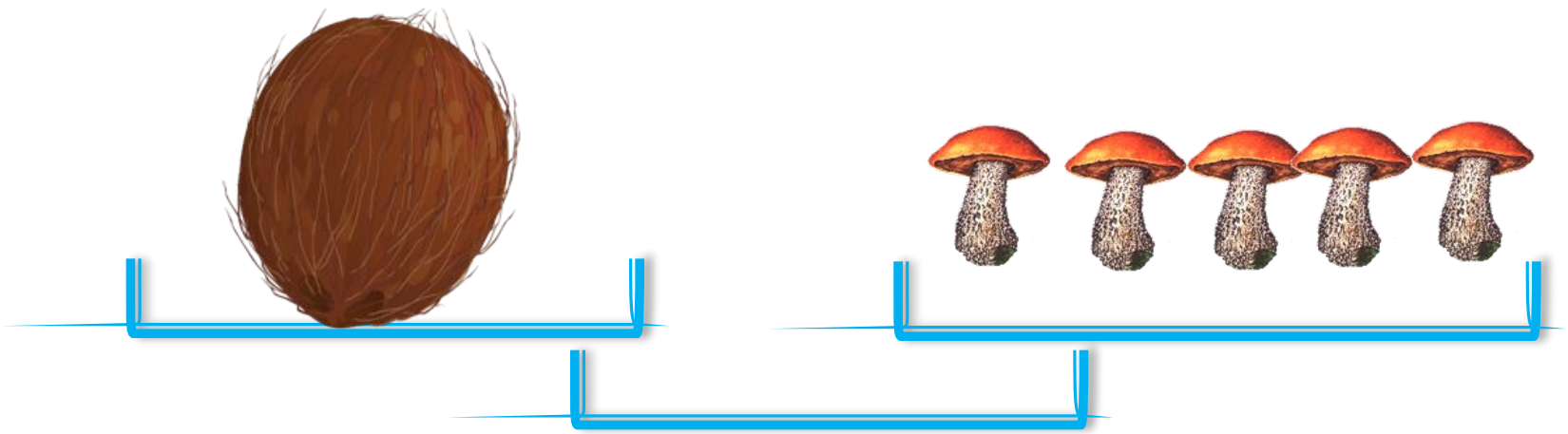

- 1орех=3груши 1орех=5грибов
-
- 3груши=5грибов
- Но 3<5

- Но нет ли здесь ошибки?

Вывод:

- Чтобы измерить величину, надо выбрать мерку и узнать, сколько раз она содержится в измеряемой величине.

1 килограмм → 1 кг

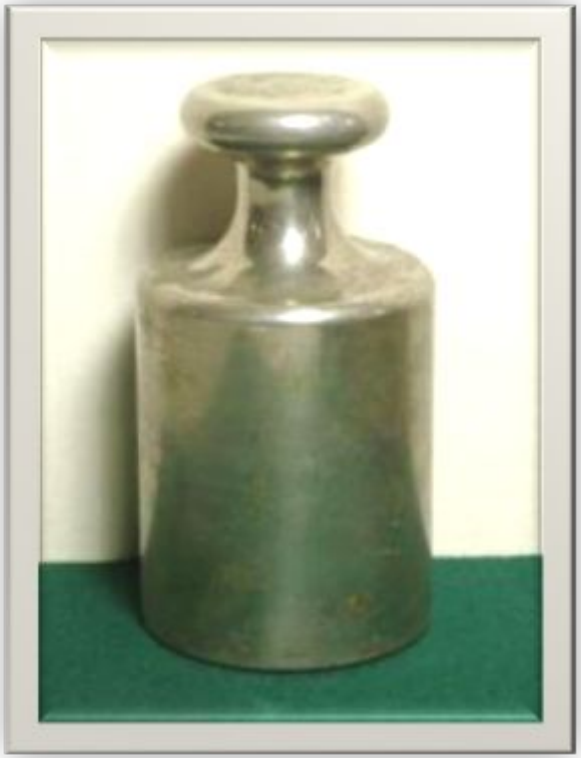

Что можно взвесить при помощи новой величины?

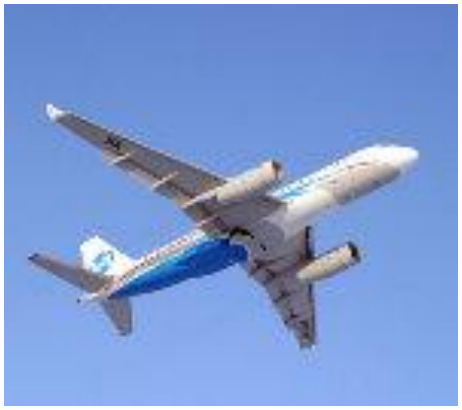

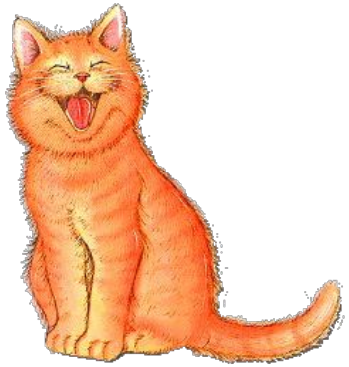

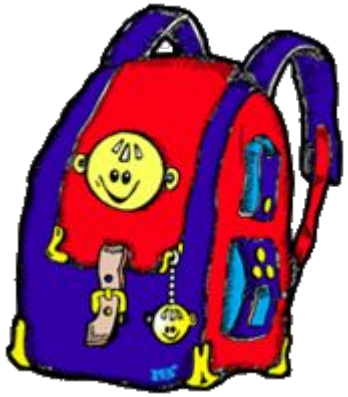

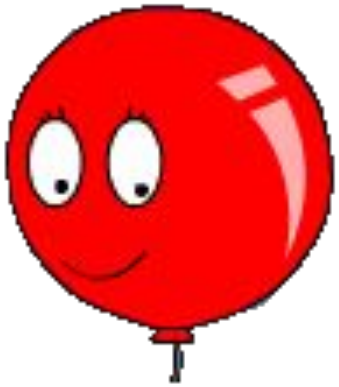

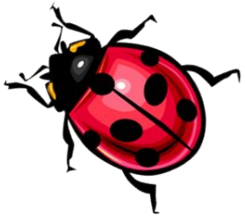

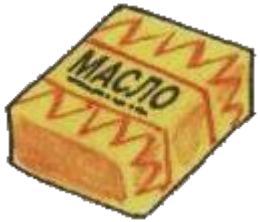

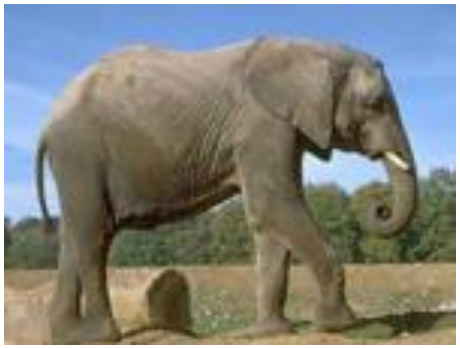

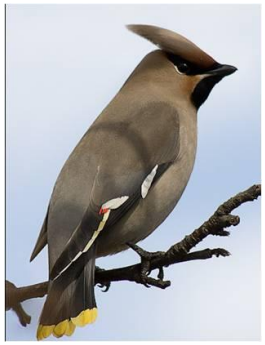

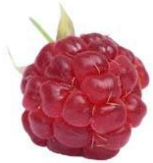

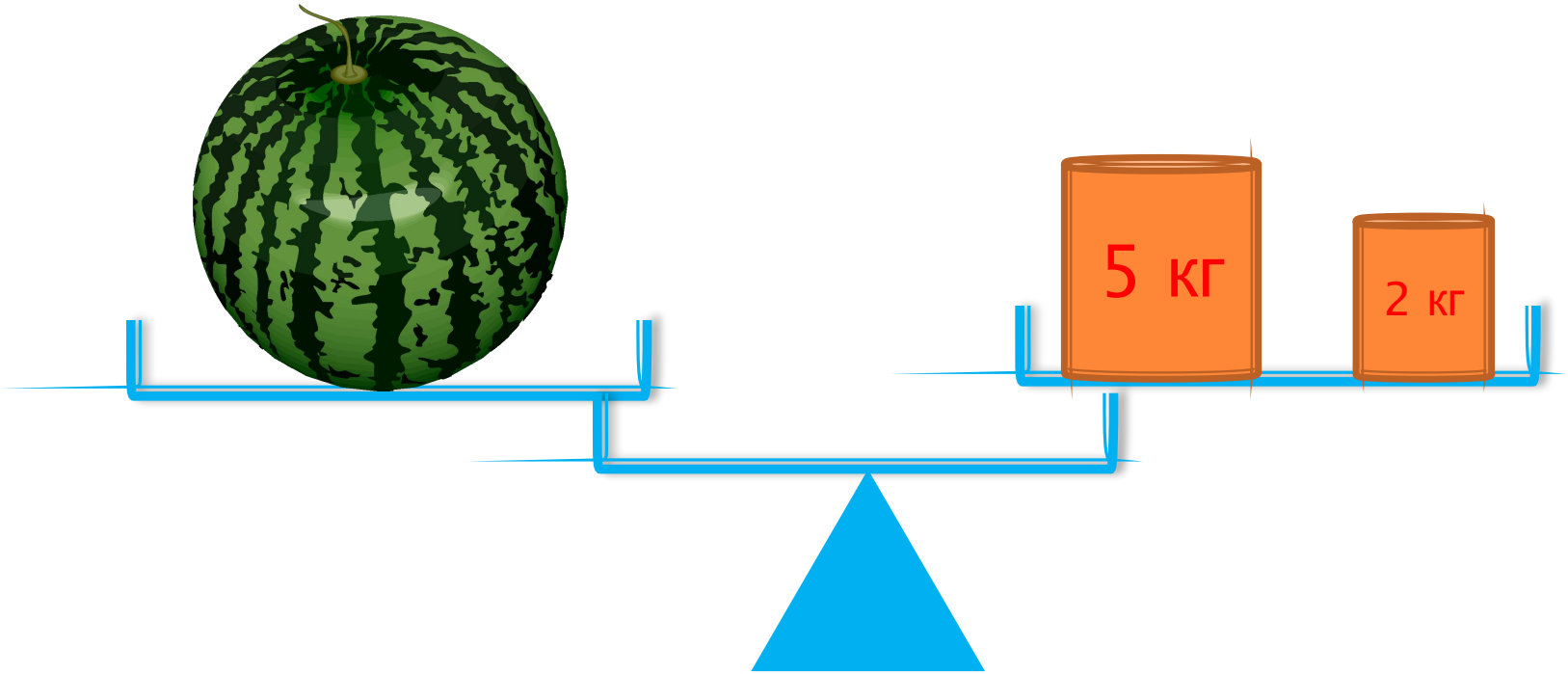

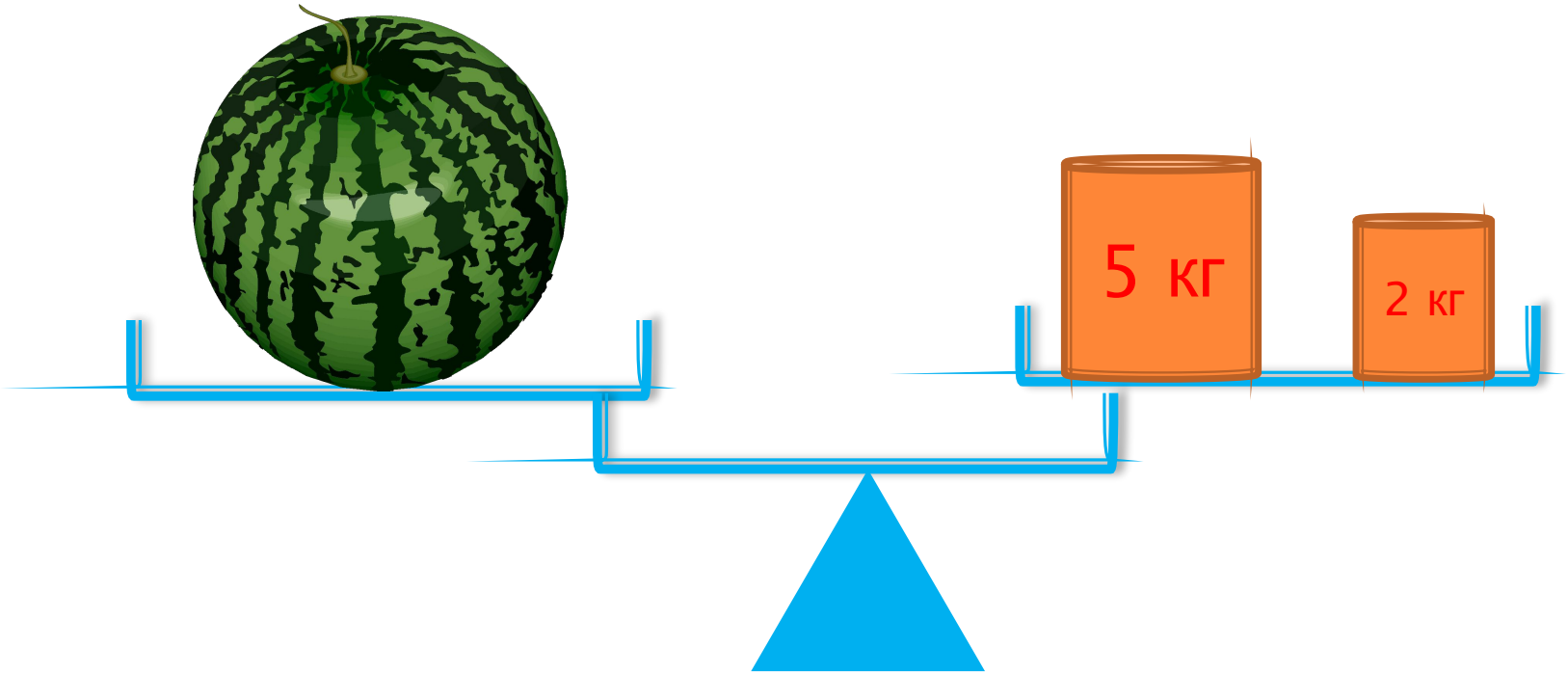

5 кг + 2 кг =

Масса арбуза - _____ килограммов

5 кг + 2 кг =7кг

Масса арбуза - _____ килограммов

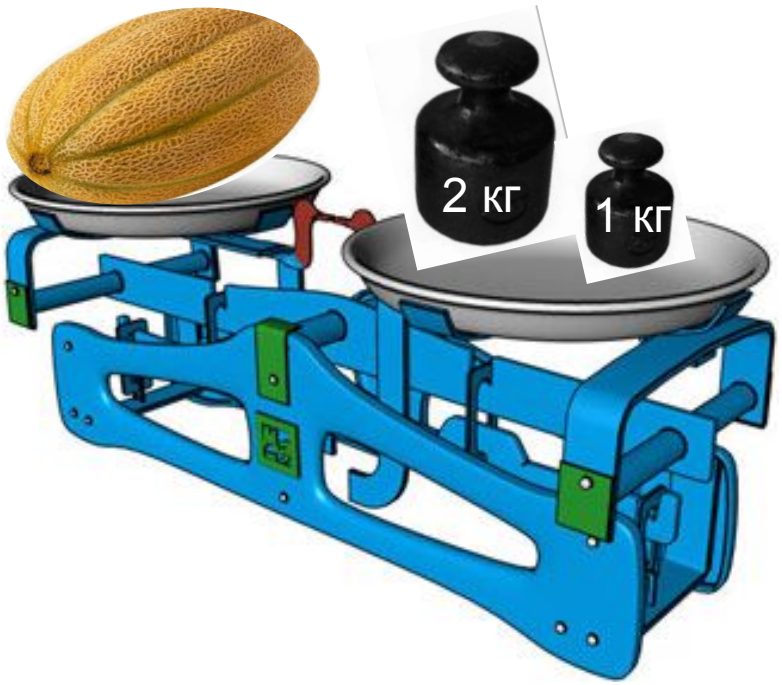

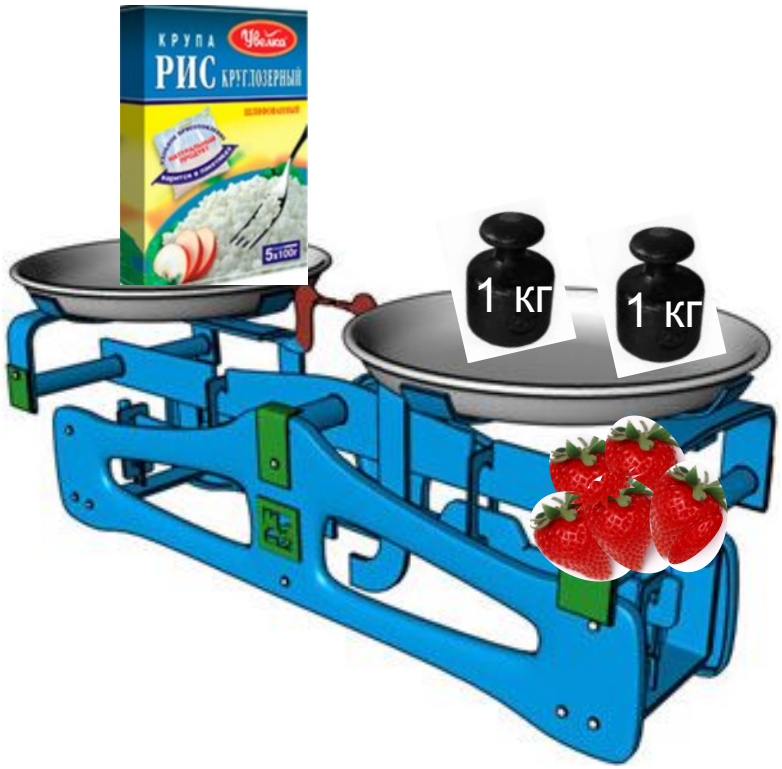

2 кг + 1 кг = 3 кг

1 кг + 1 кг = 2 кг

3кг > 2кг

НАЙДИТЕ МАССУ АРБУЗА

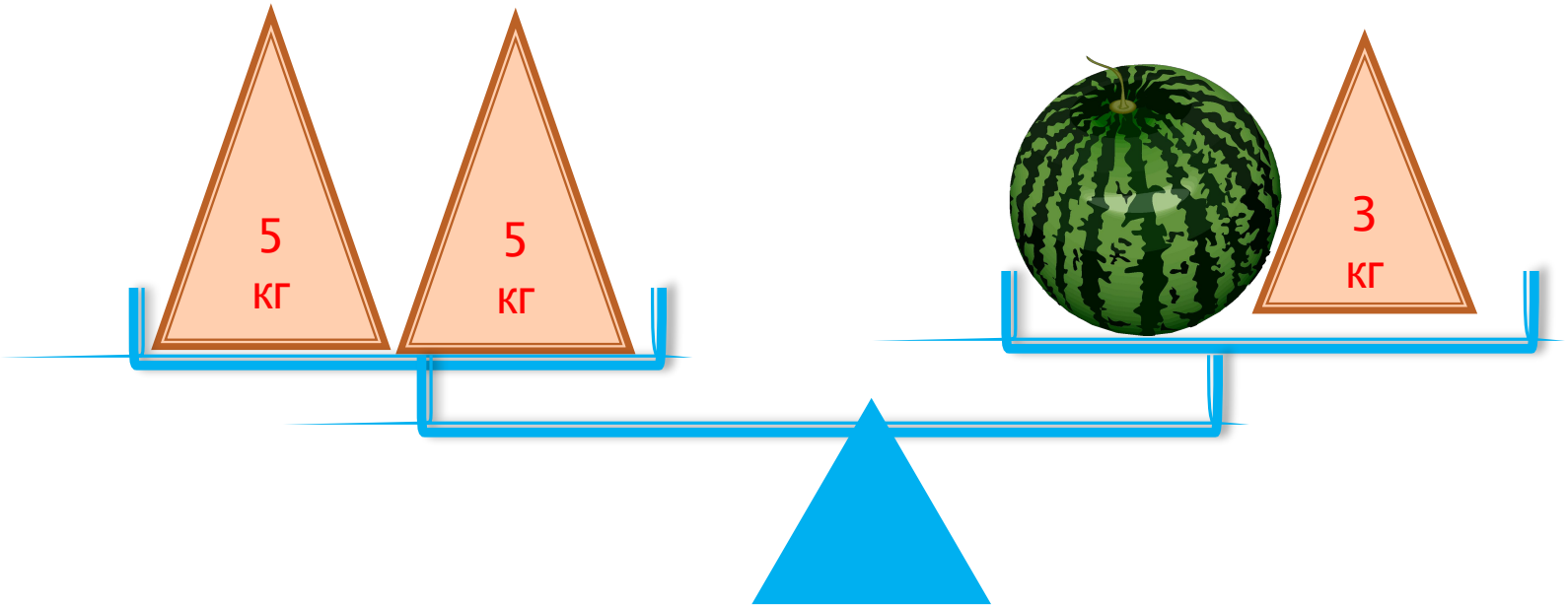

Задача

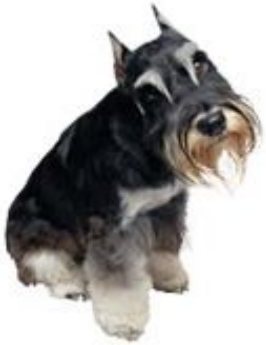

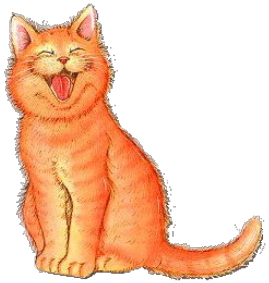

- Масса кошки 3 кг. А собака весит на 3кг больше. Сколько весит собака?

Конец урока

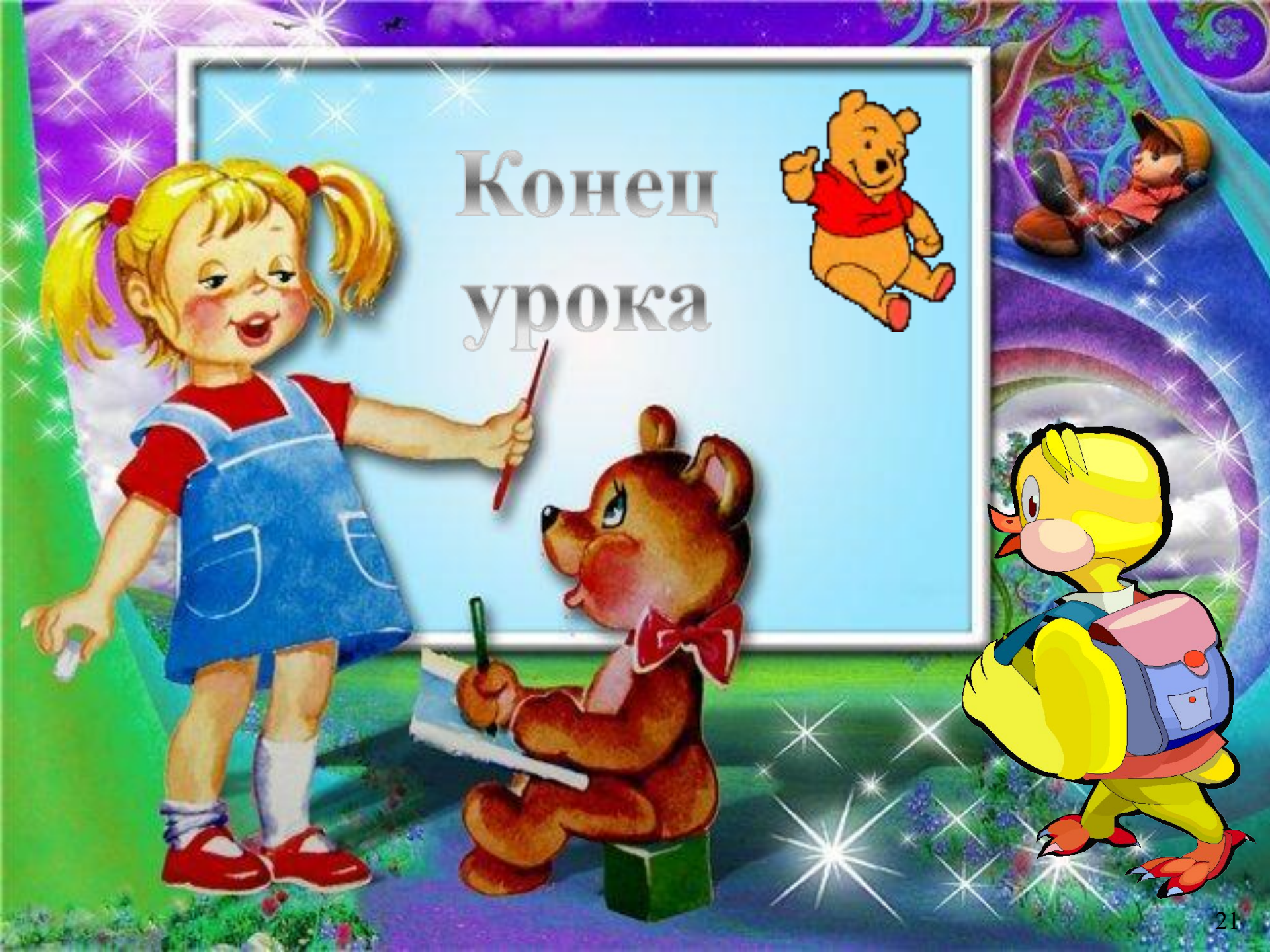

http://www.gift-company.ru/content/main/podarki_suveniri_59.htmlhttp://www.gift-company.ru/content/main/podarki_suveniri_59.html- часы

http://www.sonnik.sawin.com.ua/index.php?p=articles&area=1&catid=2&page=103&limit=25http://www.sonnik.sawin.com.ua/index.php?p=articles&area=1&catid=2&page=103&limit=25- весы

http://www.darsib.ru/?pageid=417http://www.darsib.ru/?pageid=417- весы

http://www.price-list.kiev.ua/for/9622/59/Vesi_dlya_laboratorii/http://www.price-list.kiev.ua/for/9622/59/Vesi_dlya_laboratorii/- весы