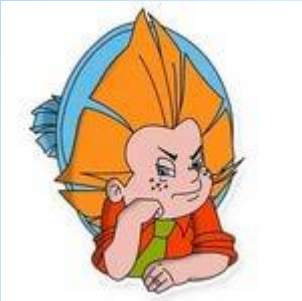

* МБДОУ общеразвивающего вида
детский сад №49 «Почемучки»,
г.о.Коломна Московской области

Презентация по ФЭМП в средней группе «Счет до четырех, знакомство с цифрой 4»

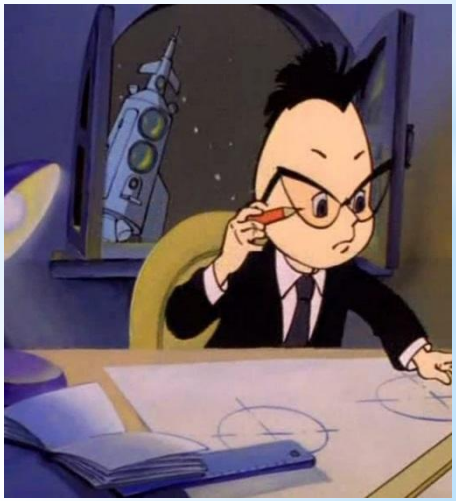

*Воспитатель:

*Сычева Елена Васильевна.

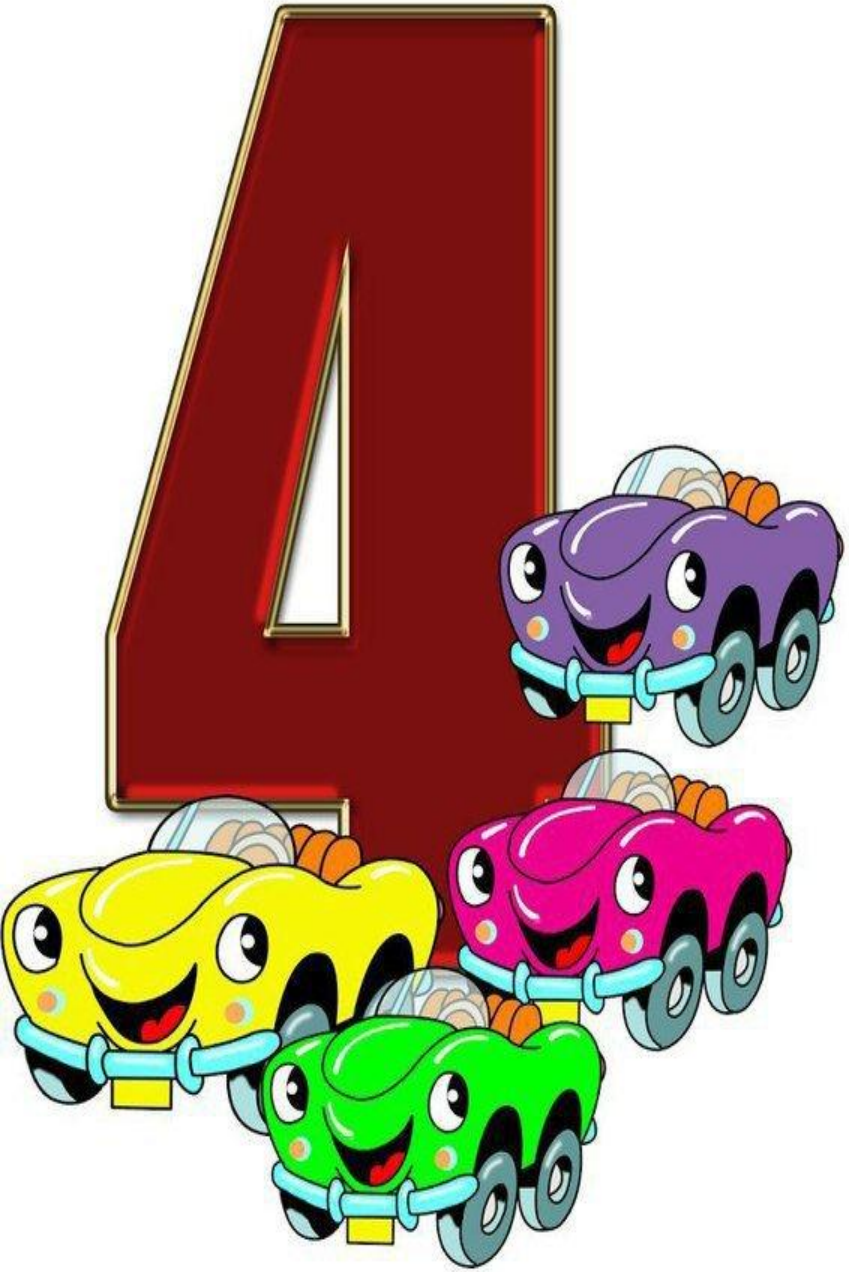

Сколько лапок у мангуста,
Лепестков в цветке капусты,
Пальцев на куриной ножке
И на задней лапе кошки,
Рук у Тани вместе с Петей
И всего сторон на свете
Да и океанов в мире,
Знает циферка… (четыре)

До чего ж колюч цветок -
Есть у кактуса росток!
И в пустыне, и в квартире
Хорошо растет четыре!

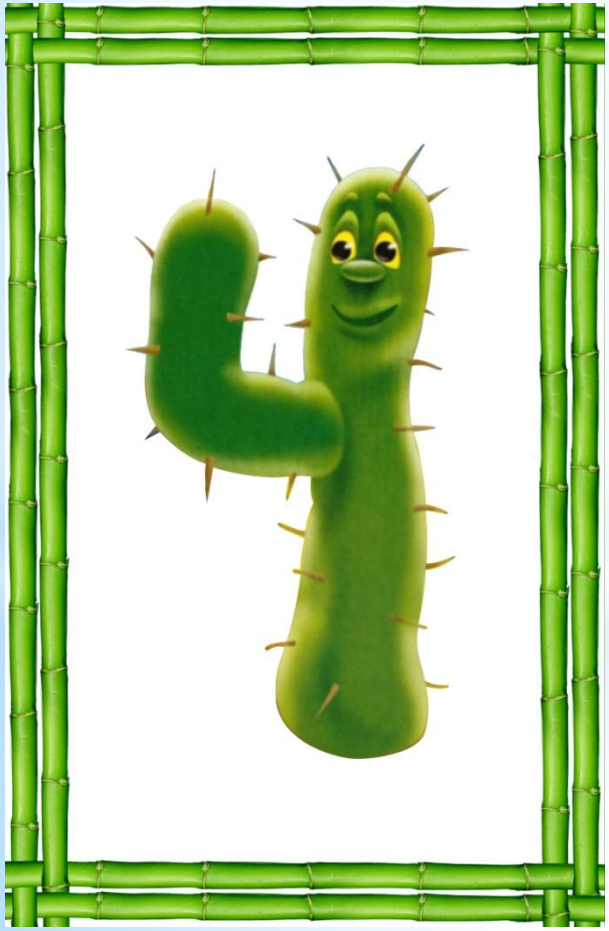

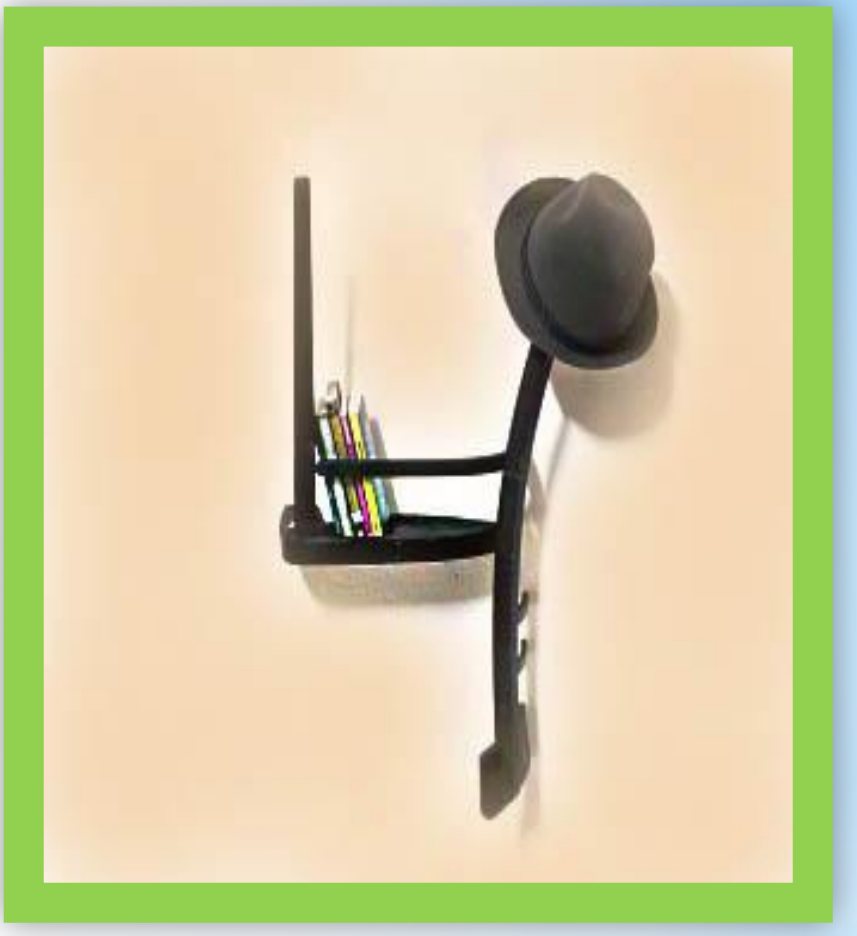

Цифра четыре похожа на стул
Который кто-то перевернул.

Сколько ?

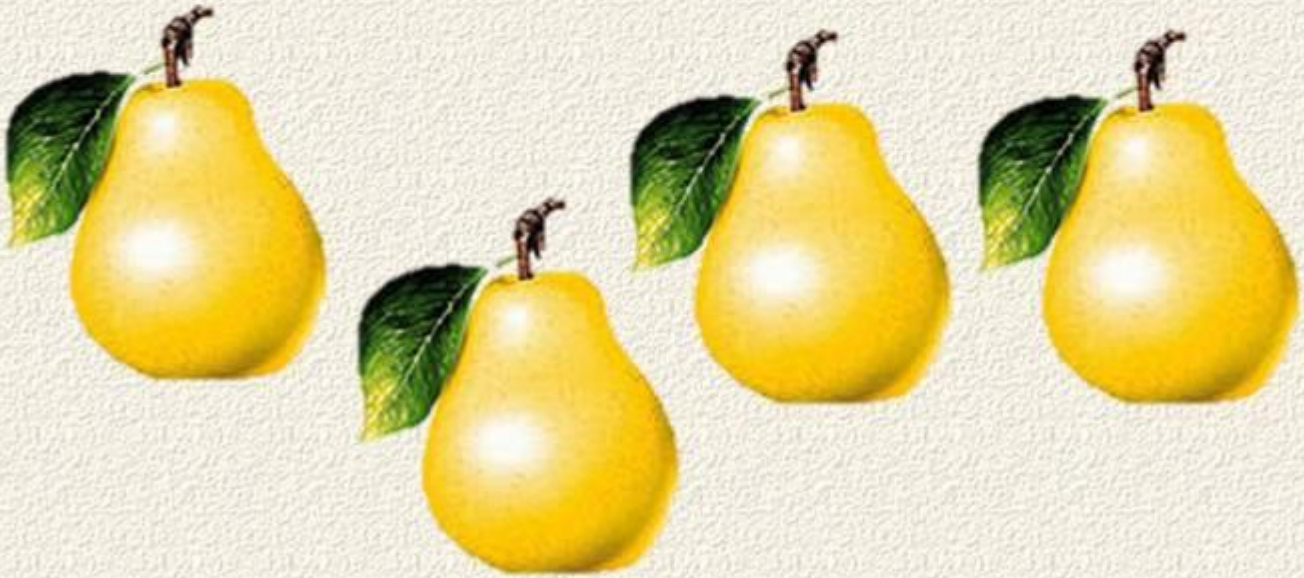

4

Образование числа 4.

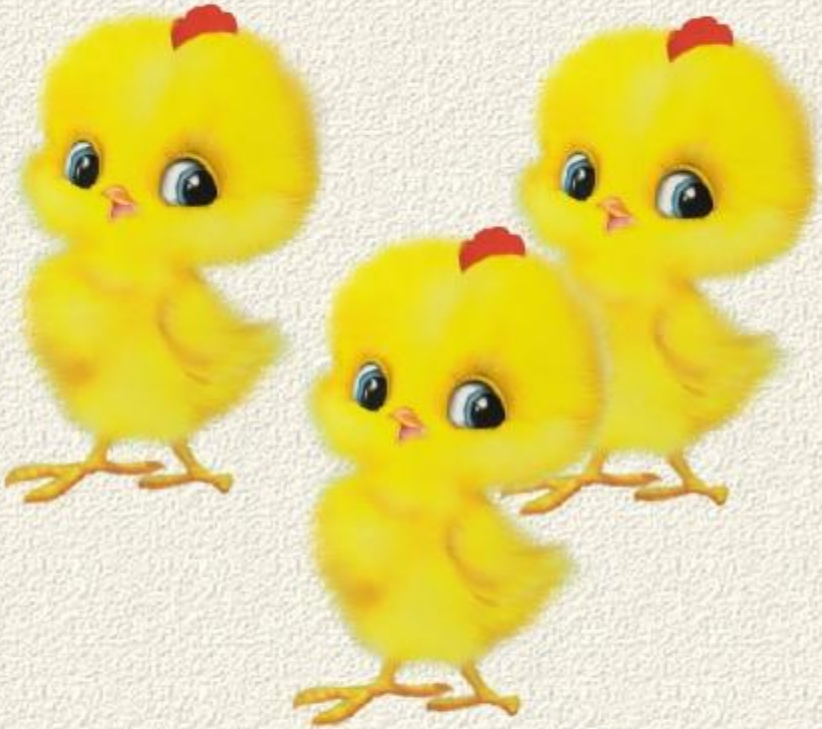

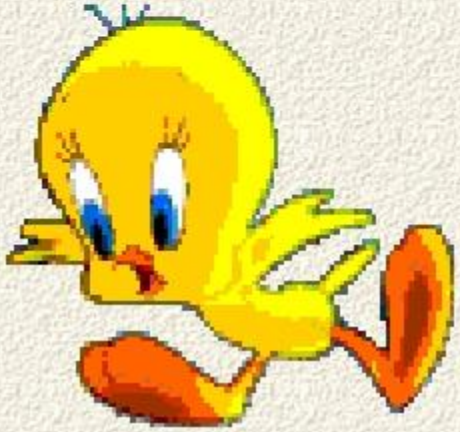

3+1=4

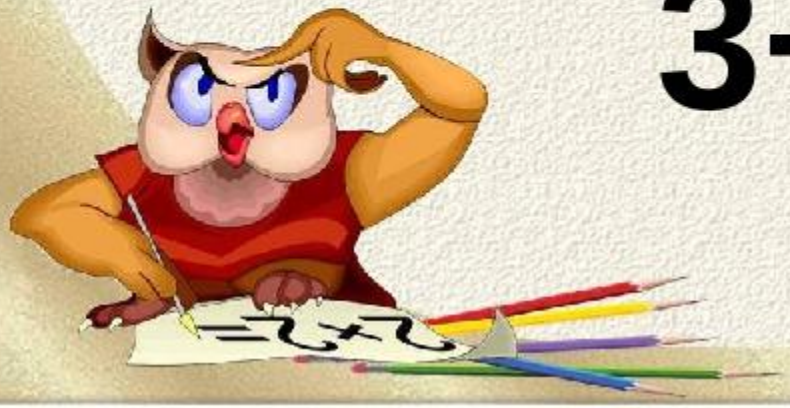

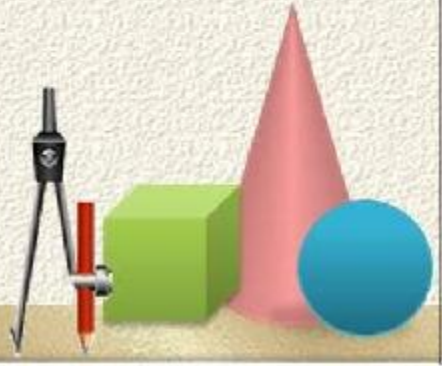

Образование числа 4.

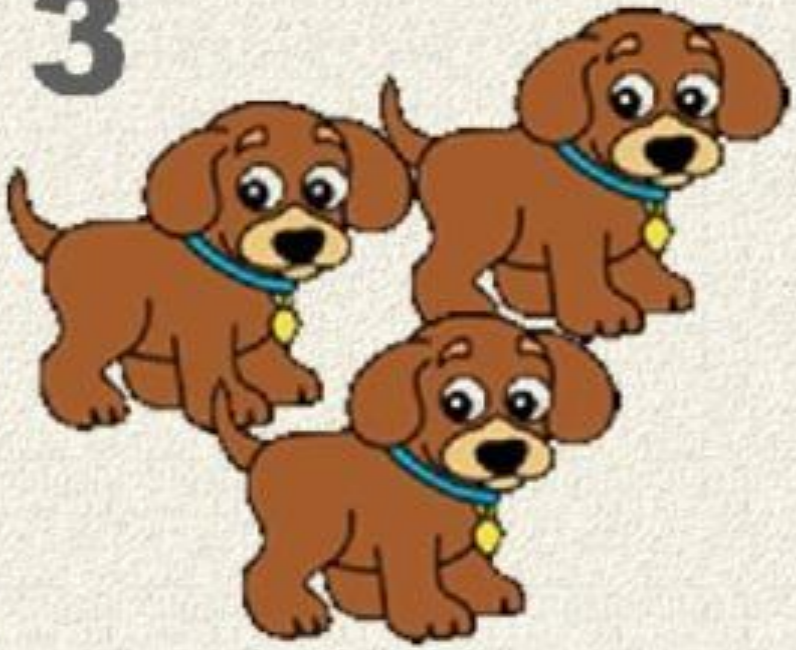

3

+

1

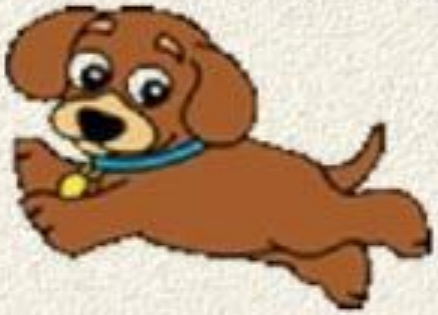

3+1=4

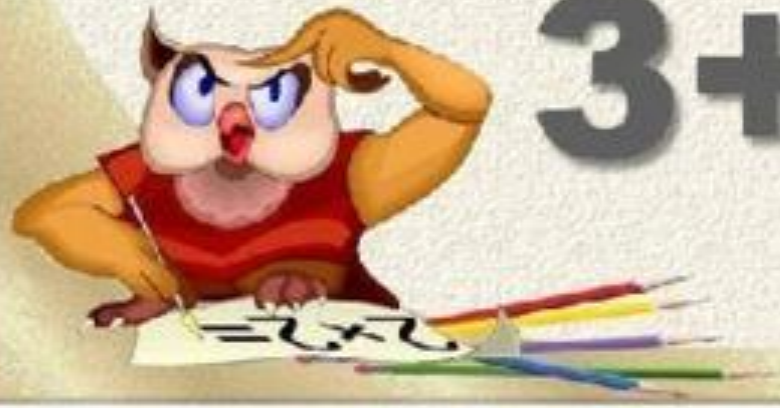

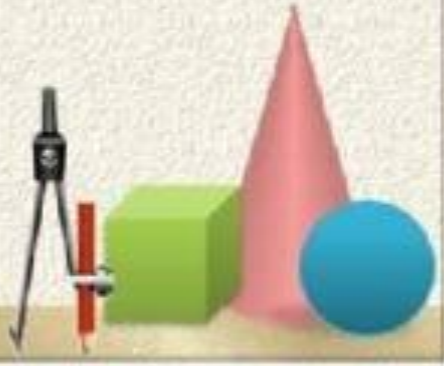

Состав числа 4.

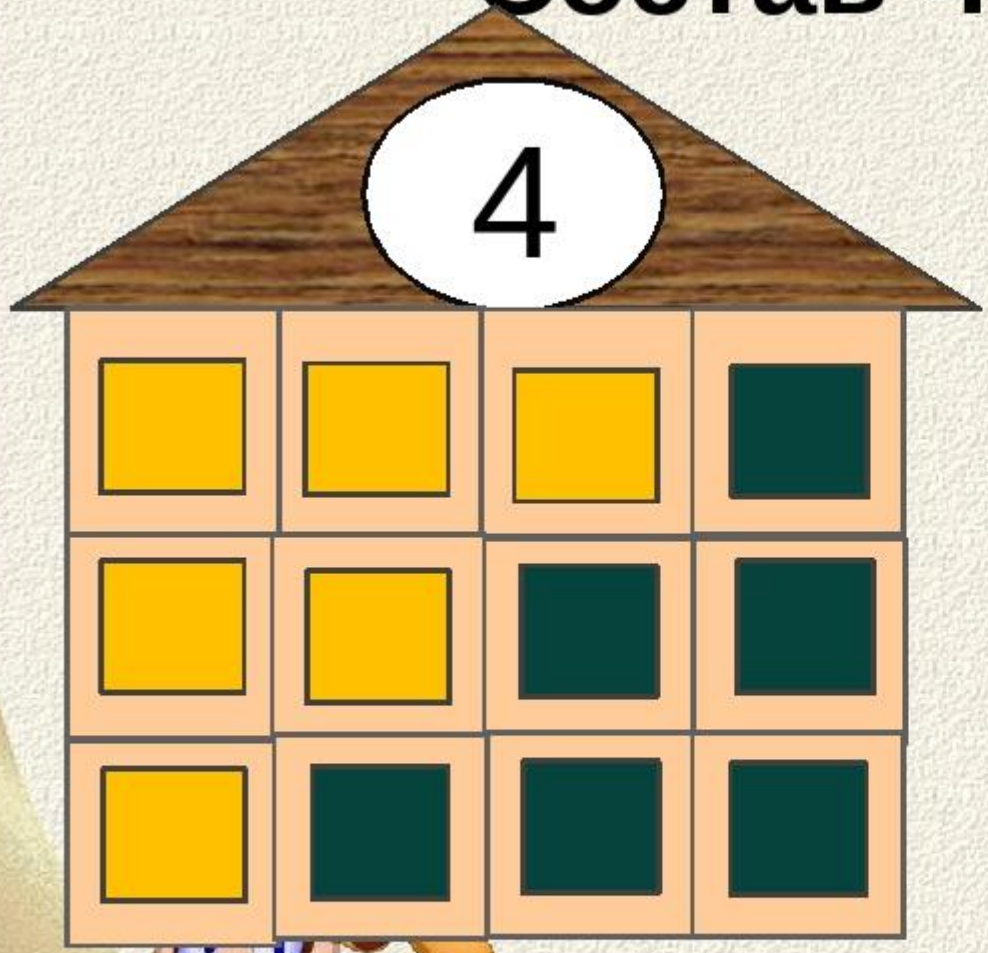

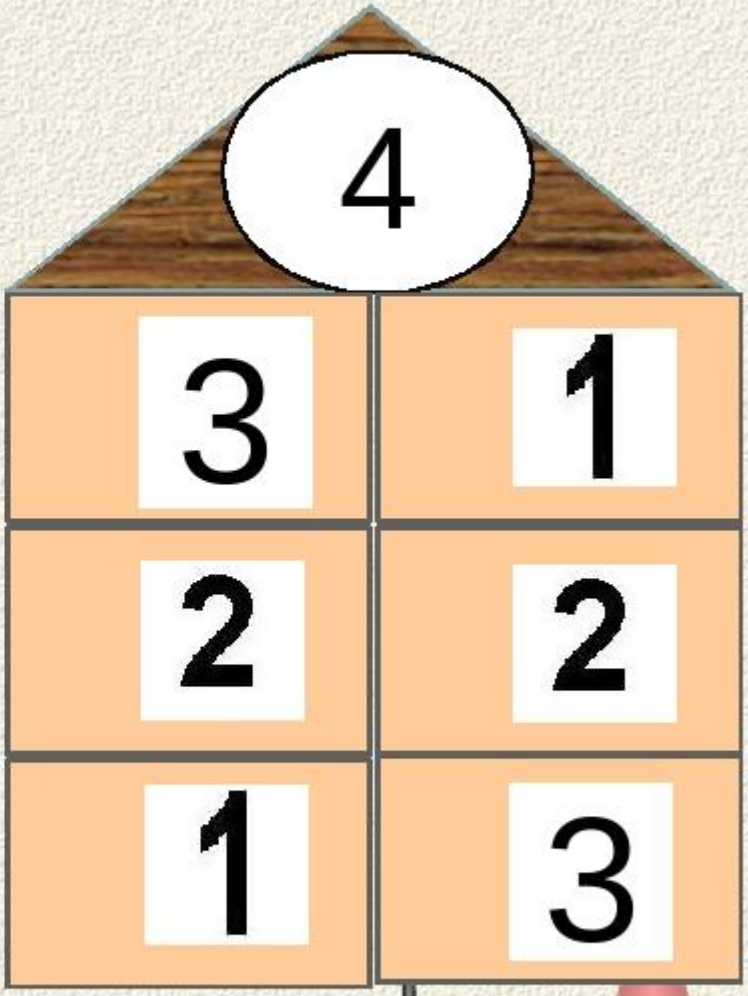

Состав числа 4.

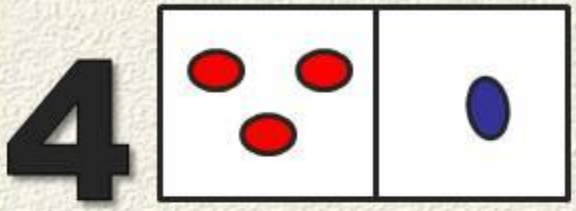

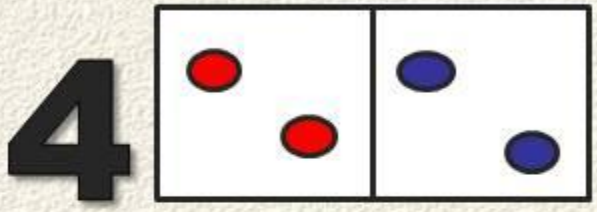

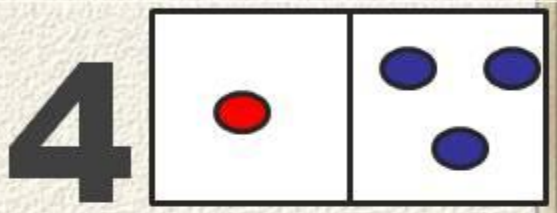

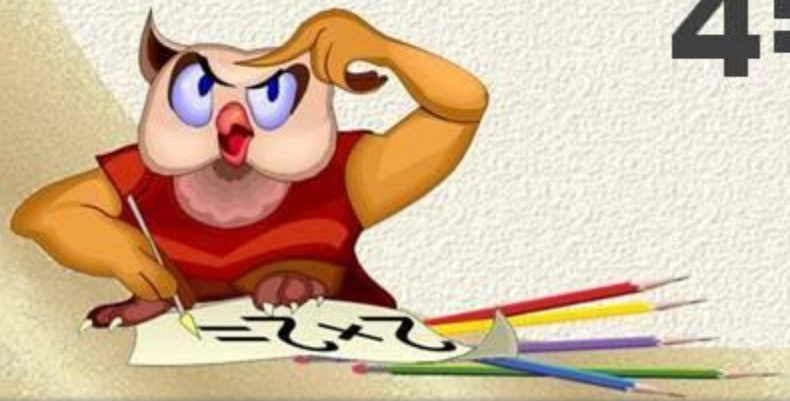

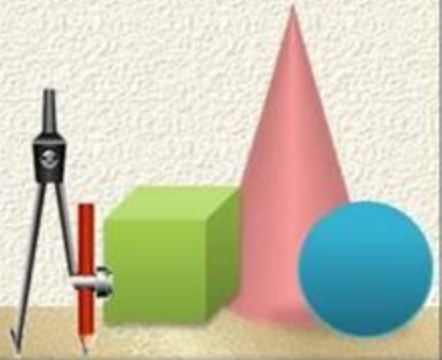

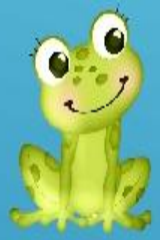

4=3+1

4=2+2

4=1+3

Какой по счету?

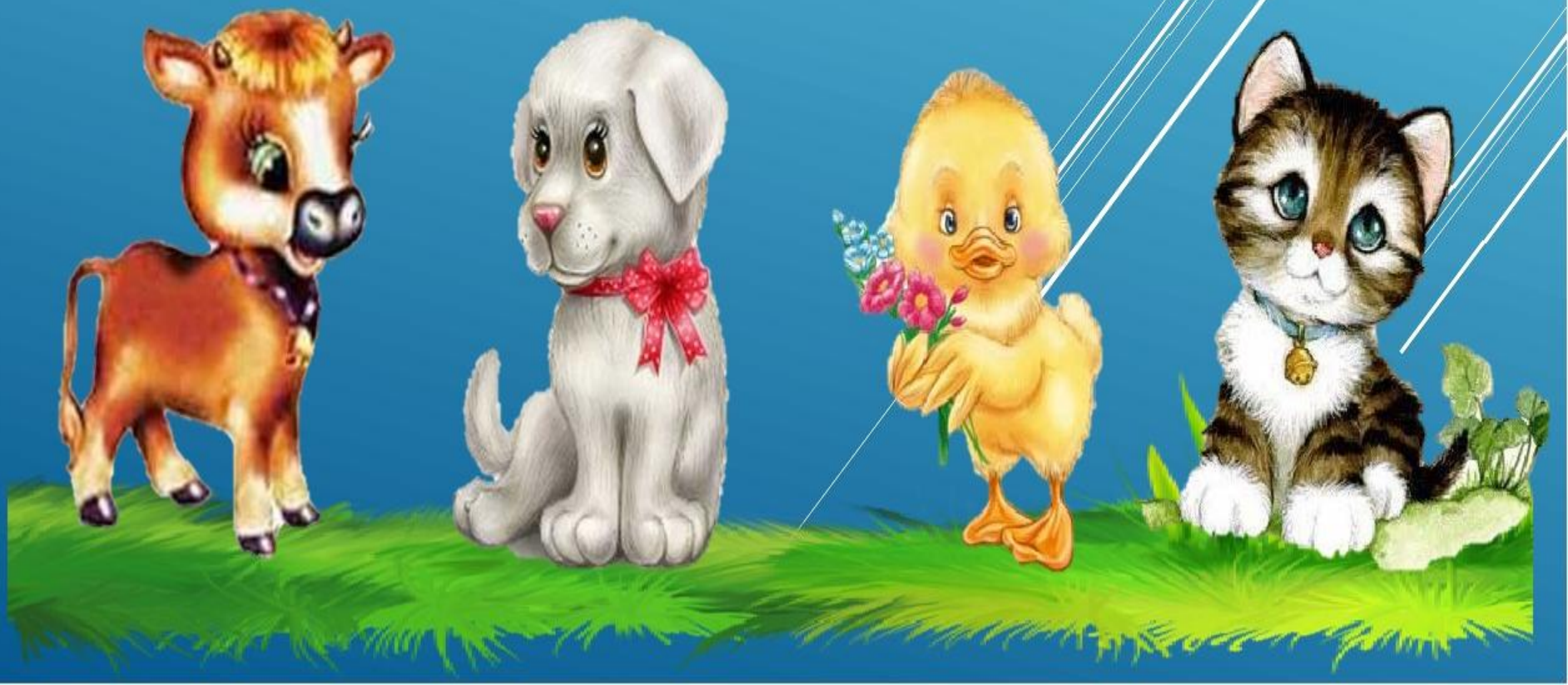

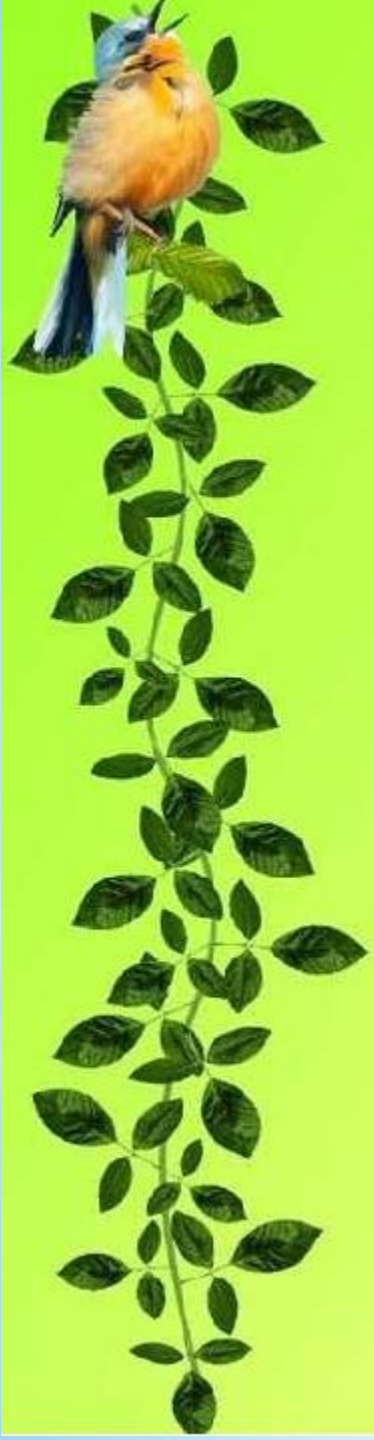

Физкультминутка

Дружно с вами мы считали

И про числа рассуждали,

А теперь все дружно встали.

Быстро руки вверх подняли,

В стороны, вперёд, назад.

Повернулись вправо, влево,

Тихо сели, вновь за дело.

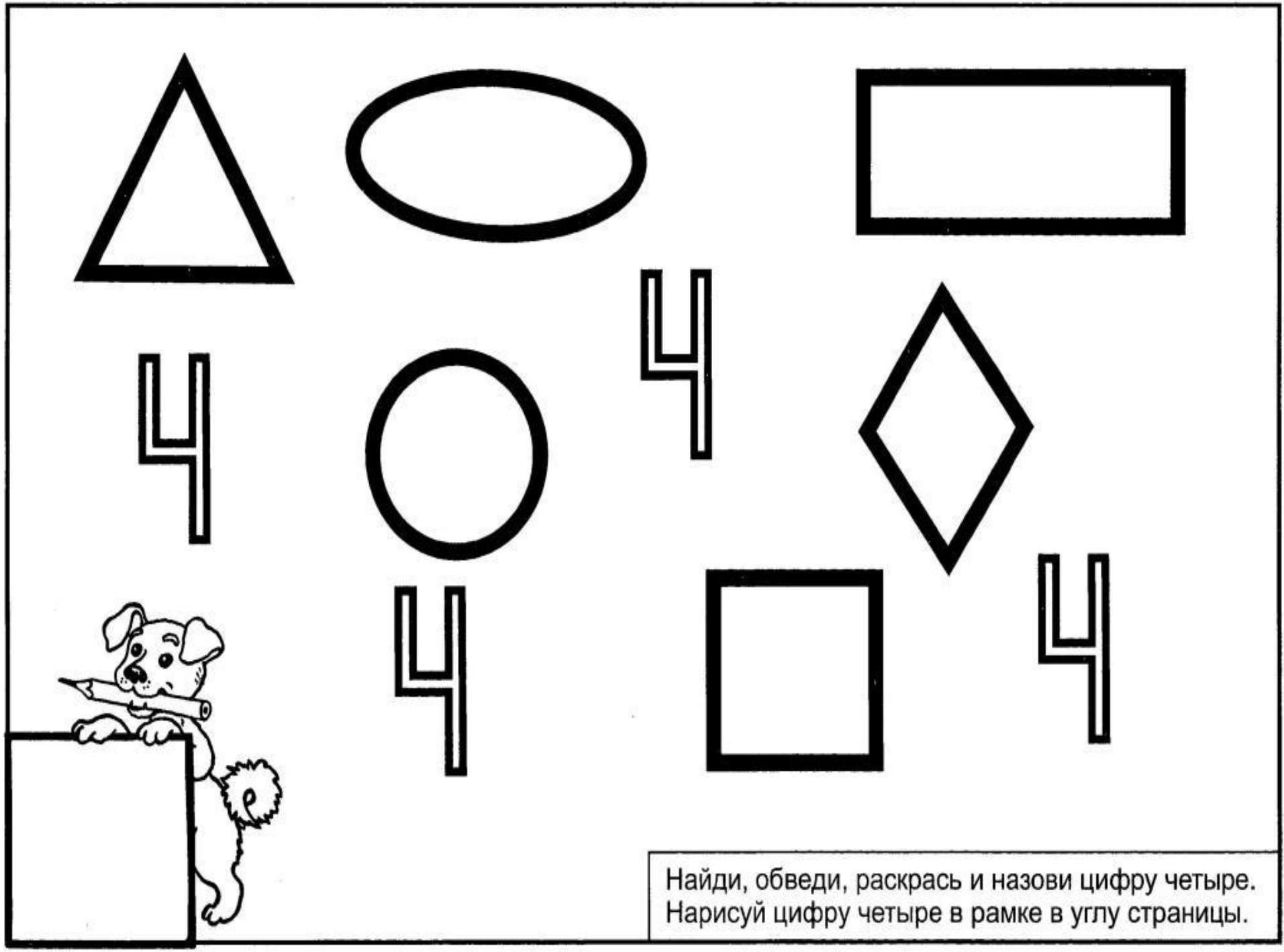

Найди, обведи, раскрась и назови цифру четыре.
Нарисуй цифру четыре в рамке в углу страницы.

Найди карточки с изображением четырех машинок.

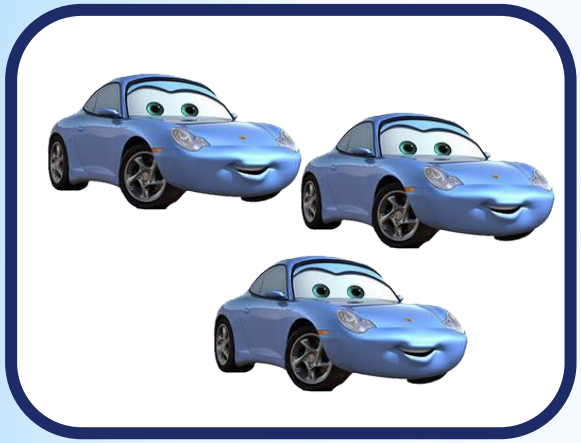

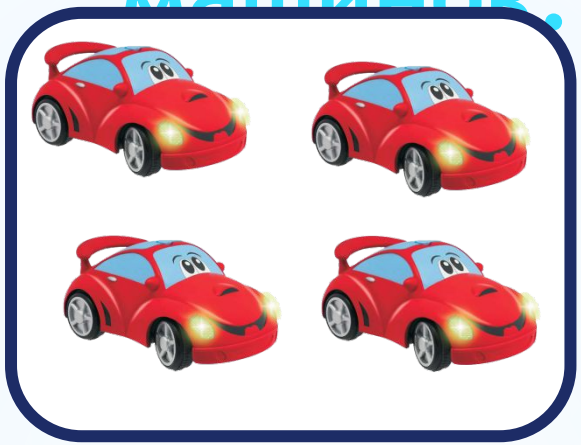

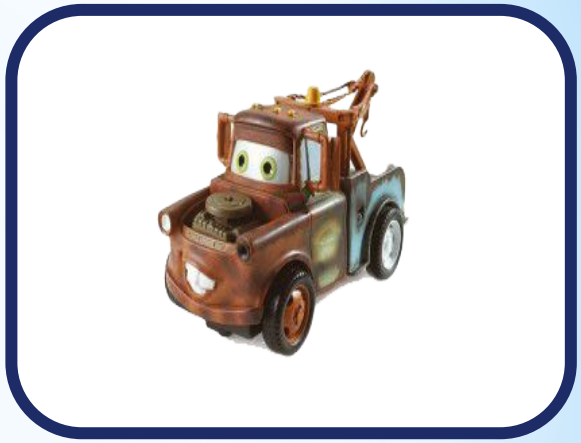

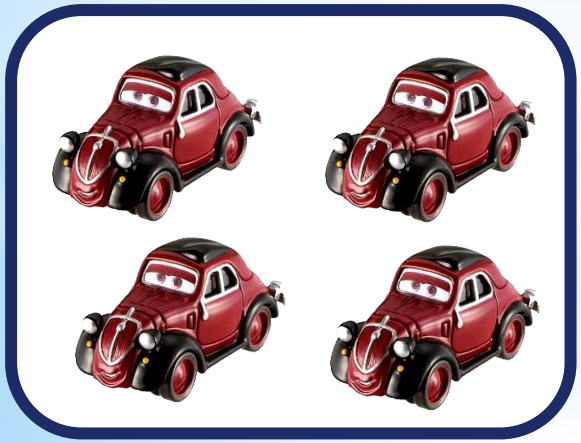

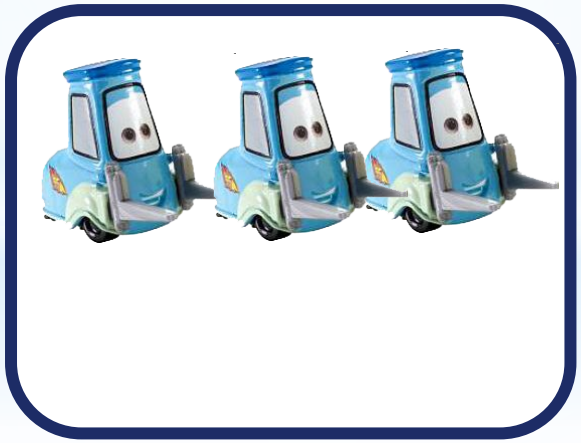

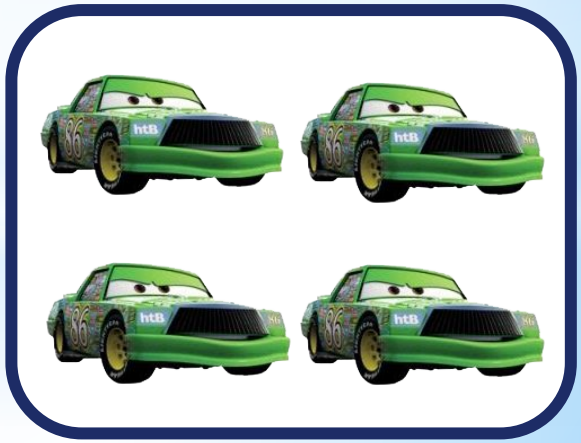

Решение задач.

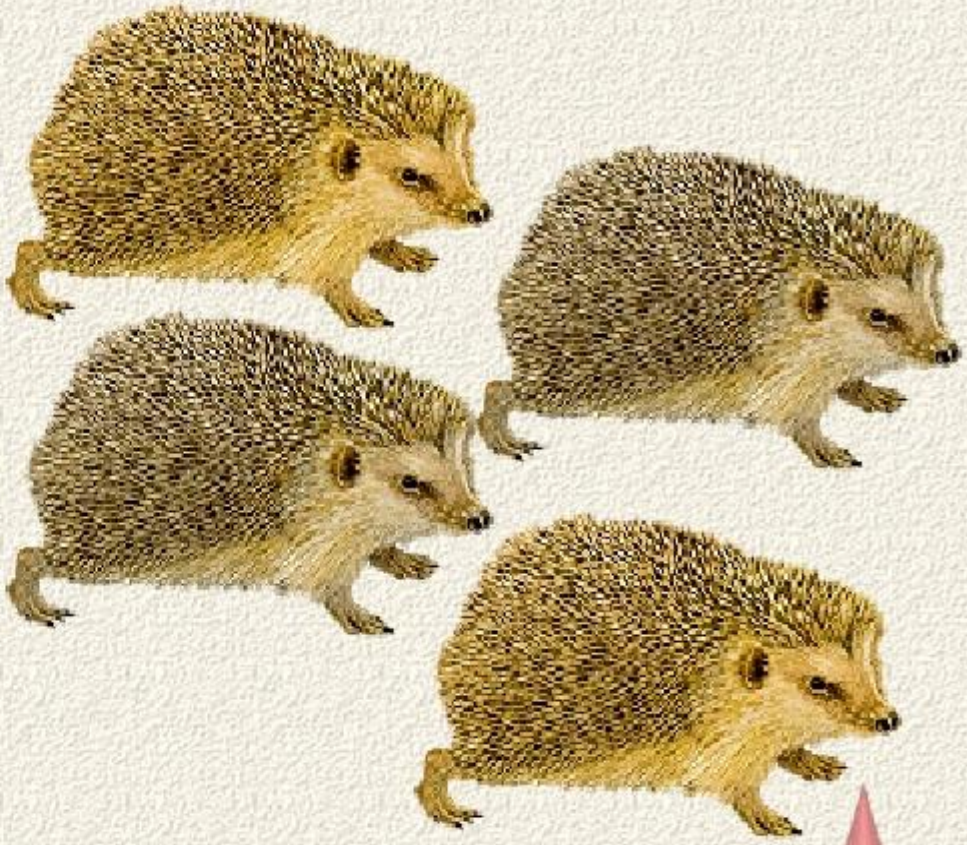

У Терентия в квартире
Жили ежика четыре.
Двух забрал себе Кирилл
И Катюше подарил.
А она ему – ужей.
Сколько у Терентия ежей?

4-2=2

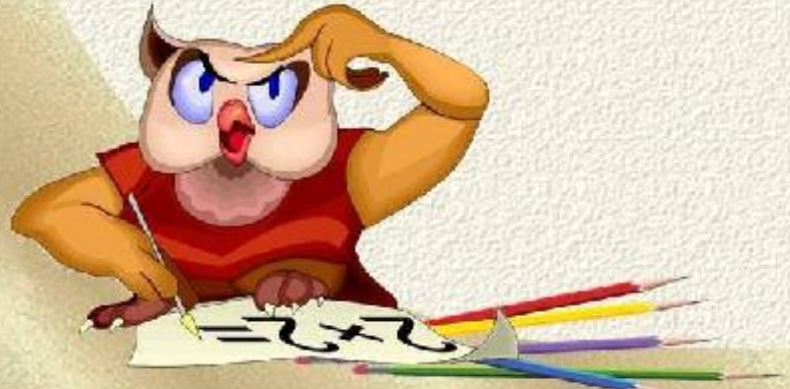

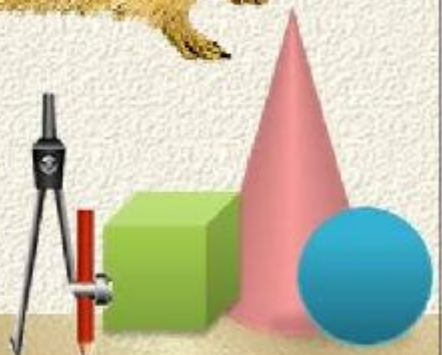

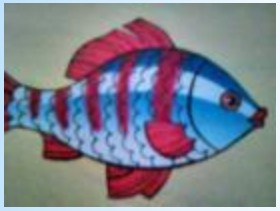

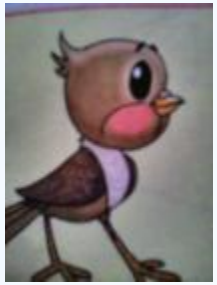

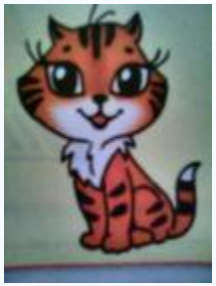

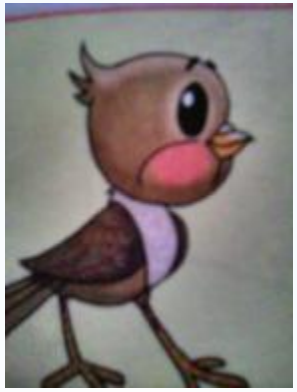

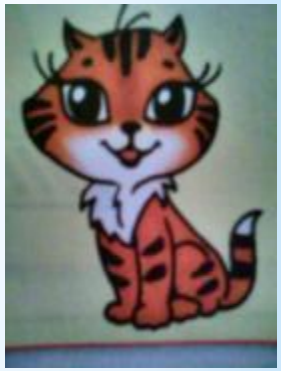

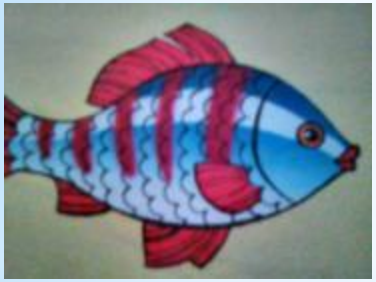

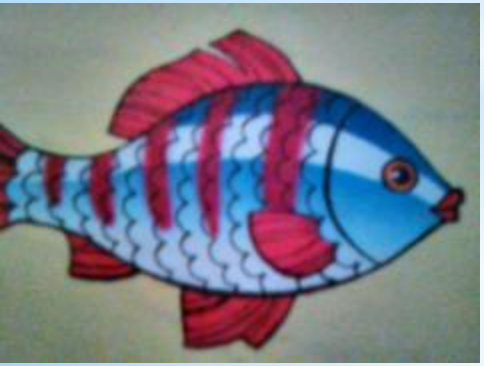

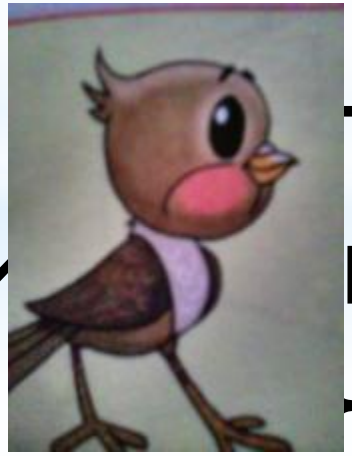

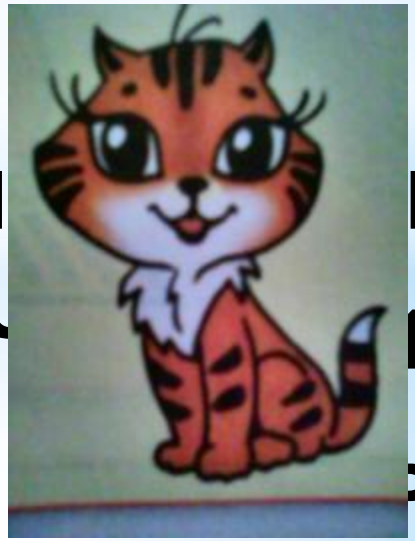

ли п ы

оди ы? ч их

жно ь?