1 класс. Математика

Знаки «>» (больше), «<» (меньше), «=» (равно)

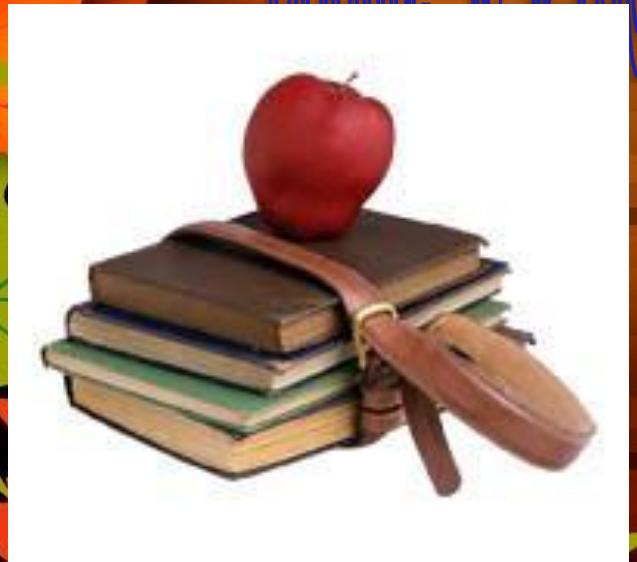

www.7oom.ru

Разминка

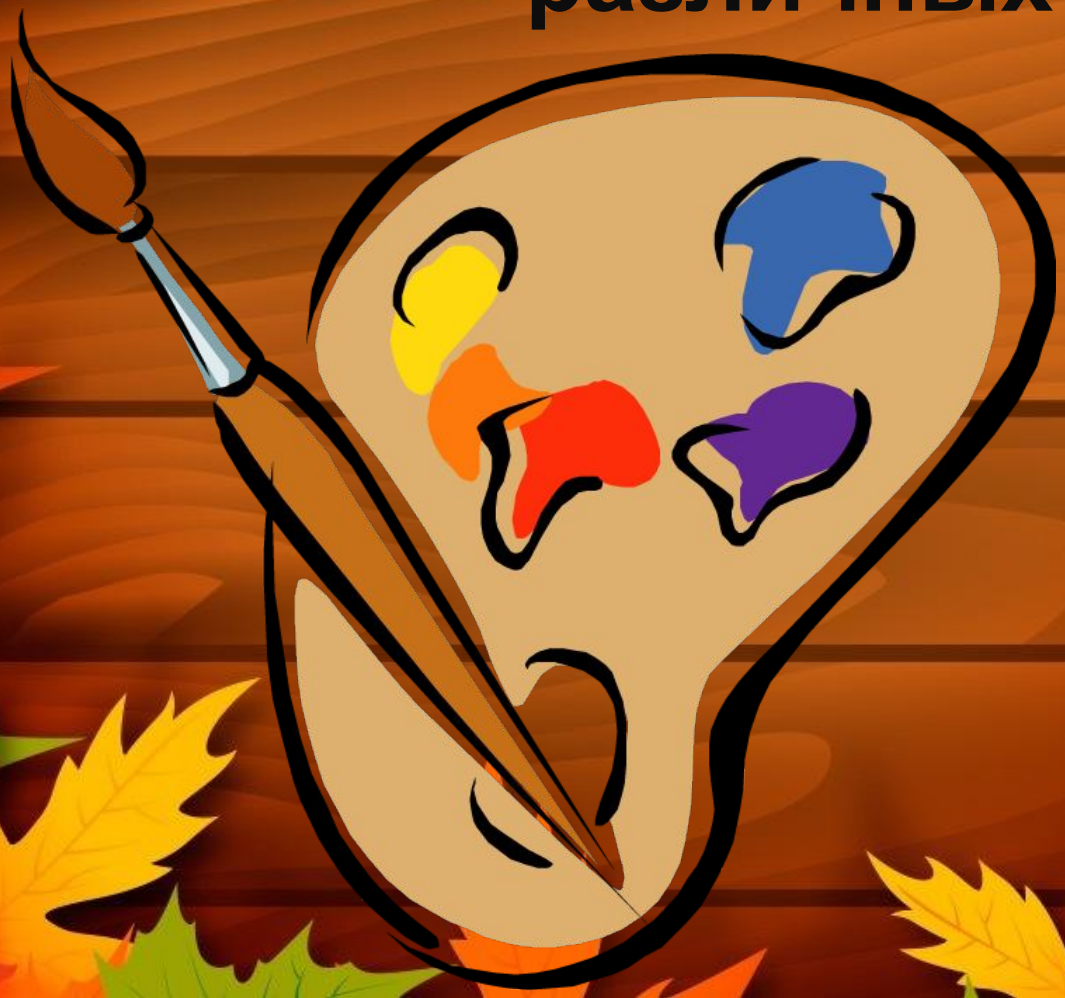

- Назови четыре различных цвета.

www.7oom.ru

Кого Колобок встретил вторым?

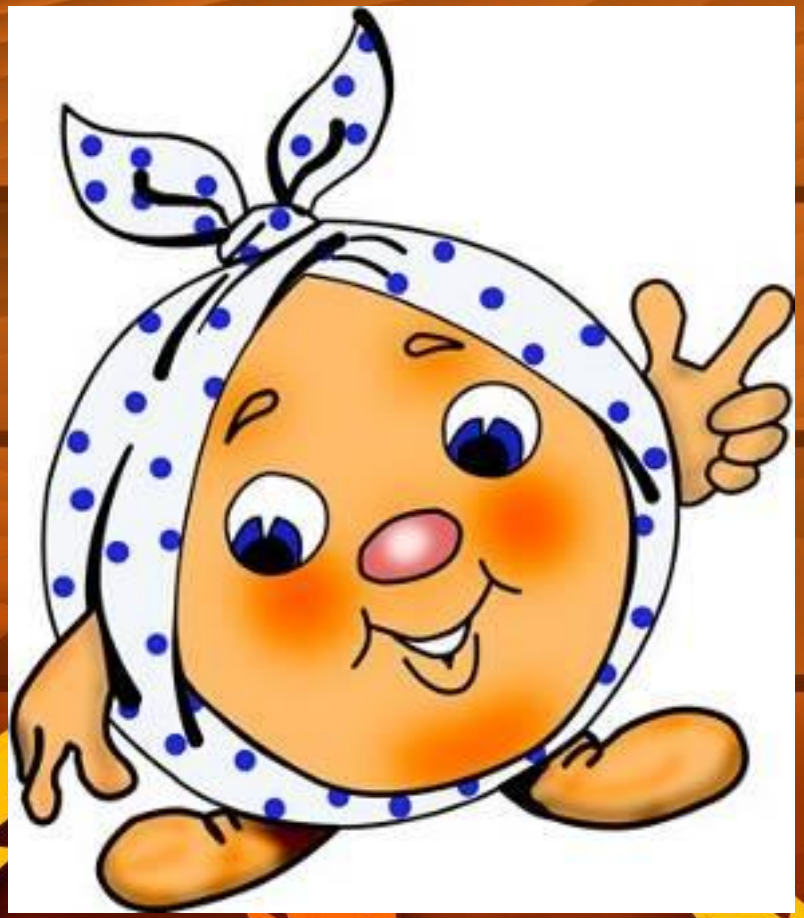

www.7oom.ru

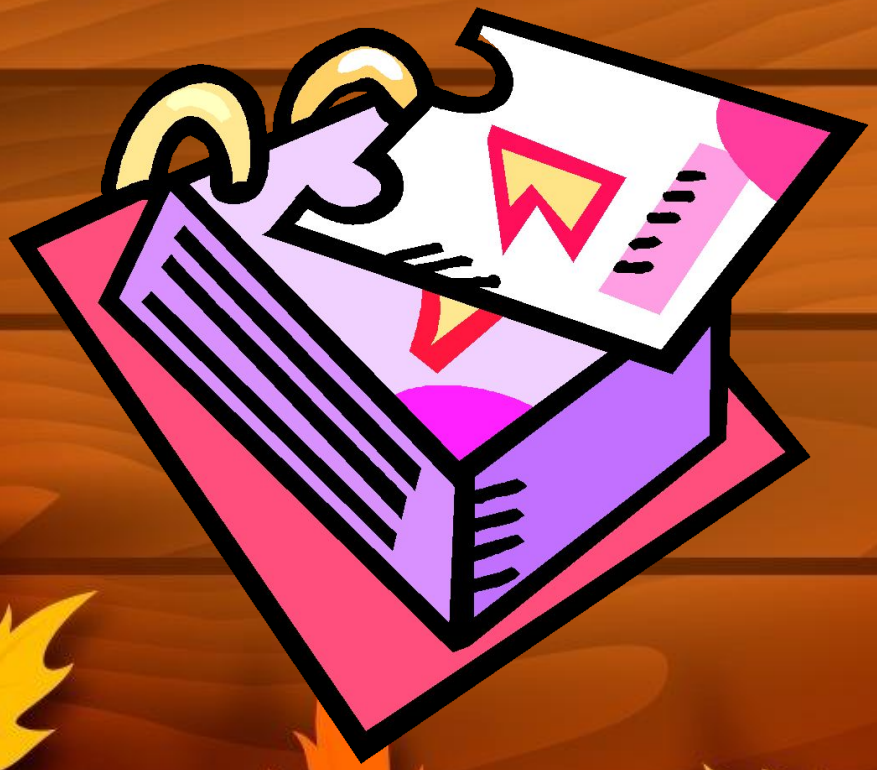

- Сколько дней в неделе?

www.7oom.ru

- Какие цифры находятся рядом с цифрой 4?

4

www.7oom.ru

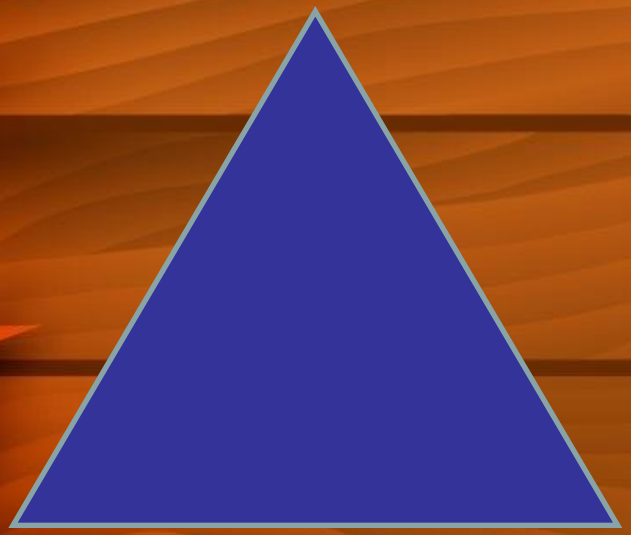

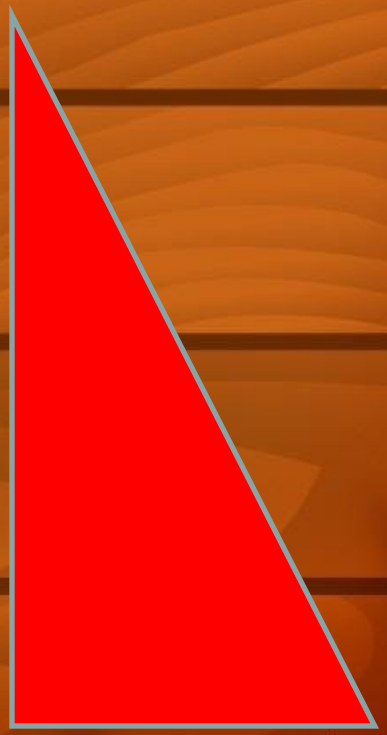

- Как называется фигура, имеющая три угла?

www.7oom.ru

2 ☐ 3 = 5

5 ☐ 1 = 4

3 + ☐ = 5

4 ☐ 2 = 2

5 – ☐ = 4

1 + ☐ = 4

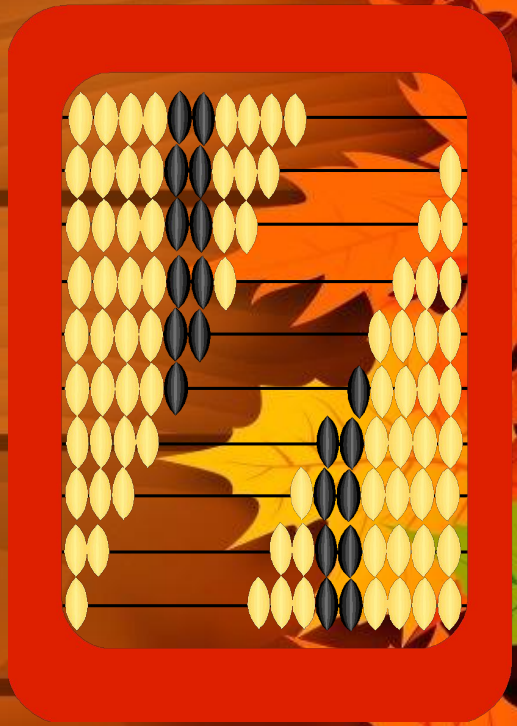

www.7oom.ru

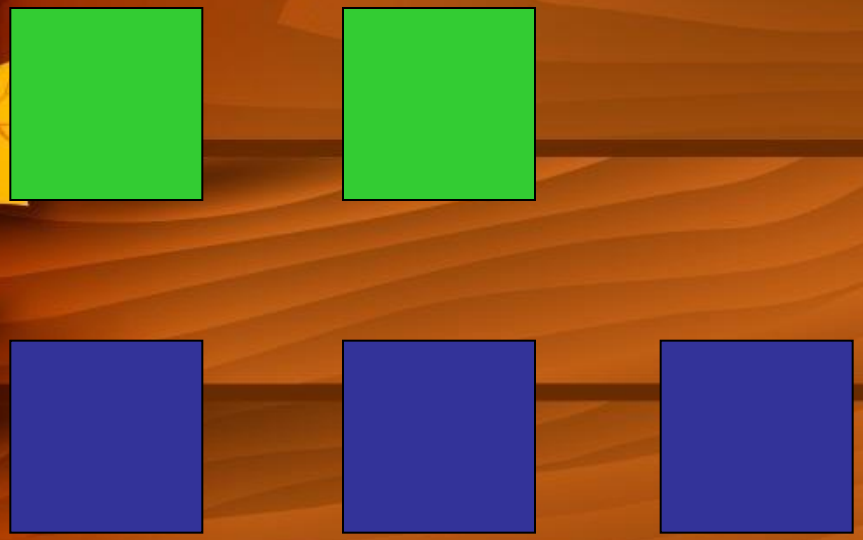

www.7oom.ru

Знак « < » - меньше

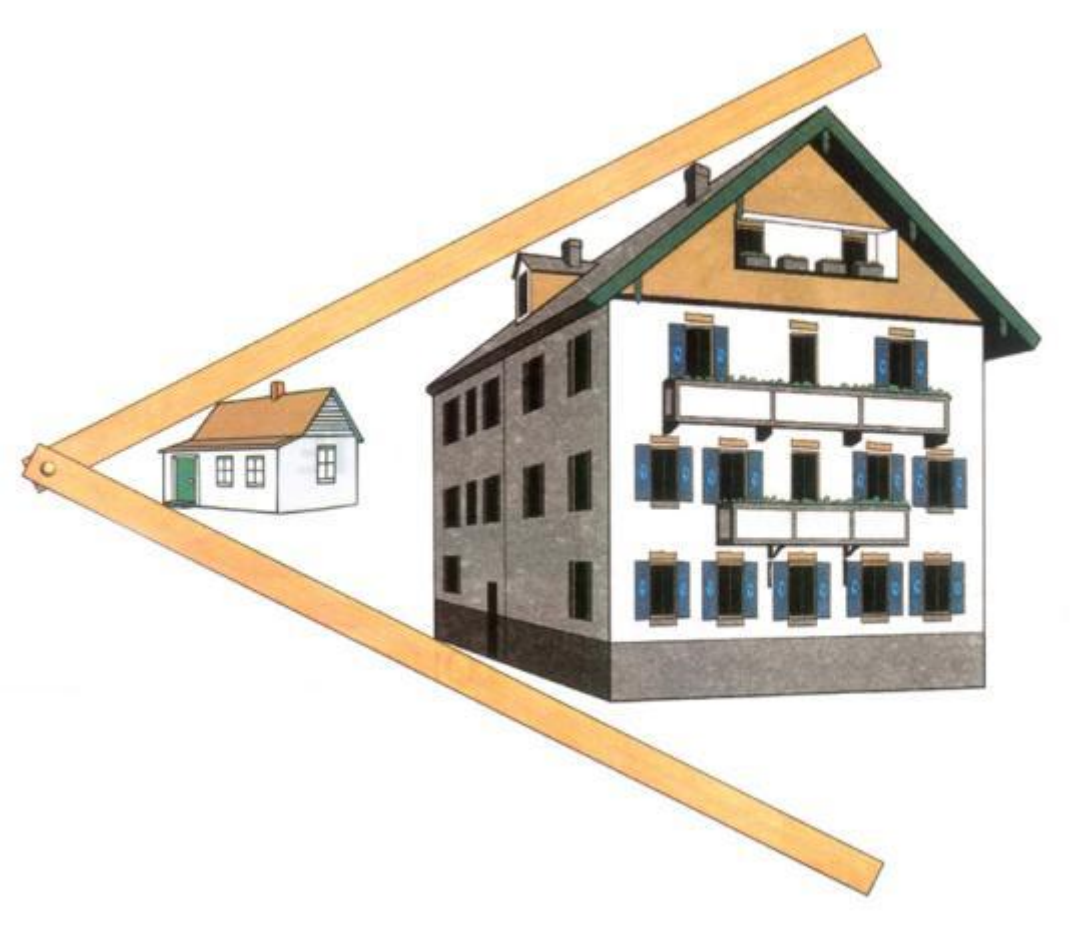

www.7oom.ru

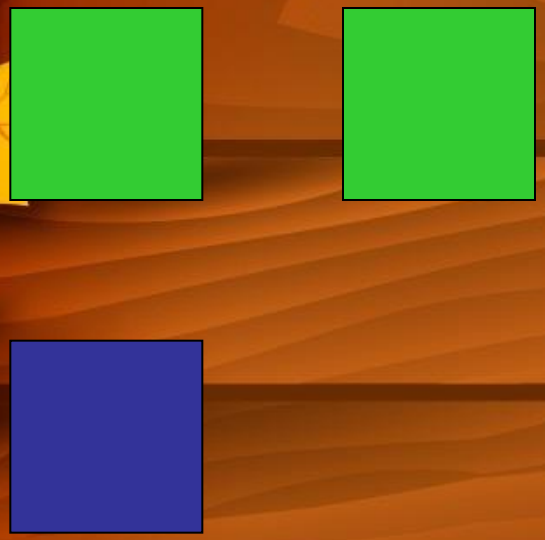

2

1

2 > 1

www.7oom.ru

Знак «>» — больше.

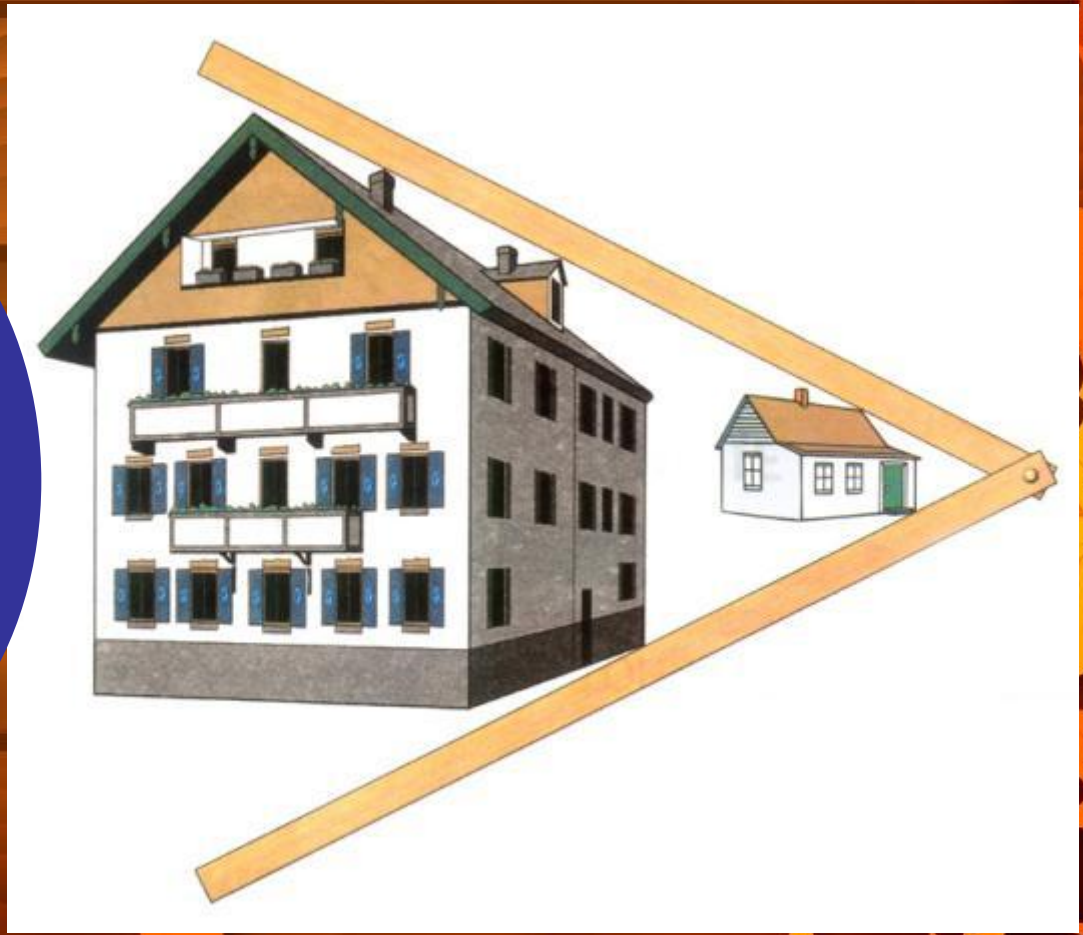

www.7oom.ru

$3 > 1$

www.7oom.ru

$4 < 5$

www.7oom.ru

7 = 7

www.7oom.ru

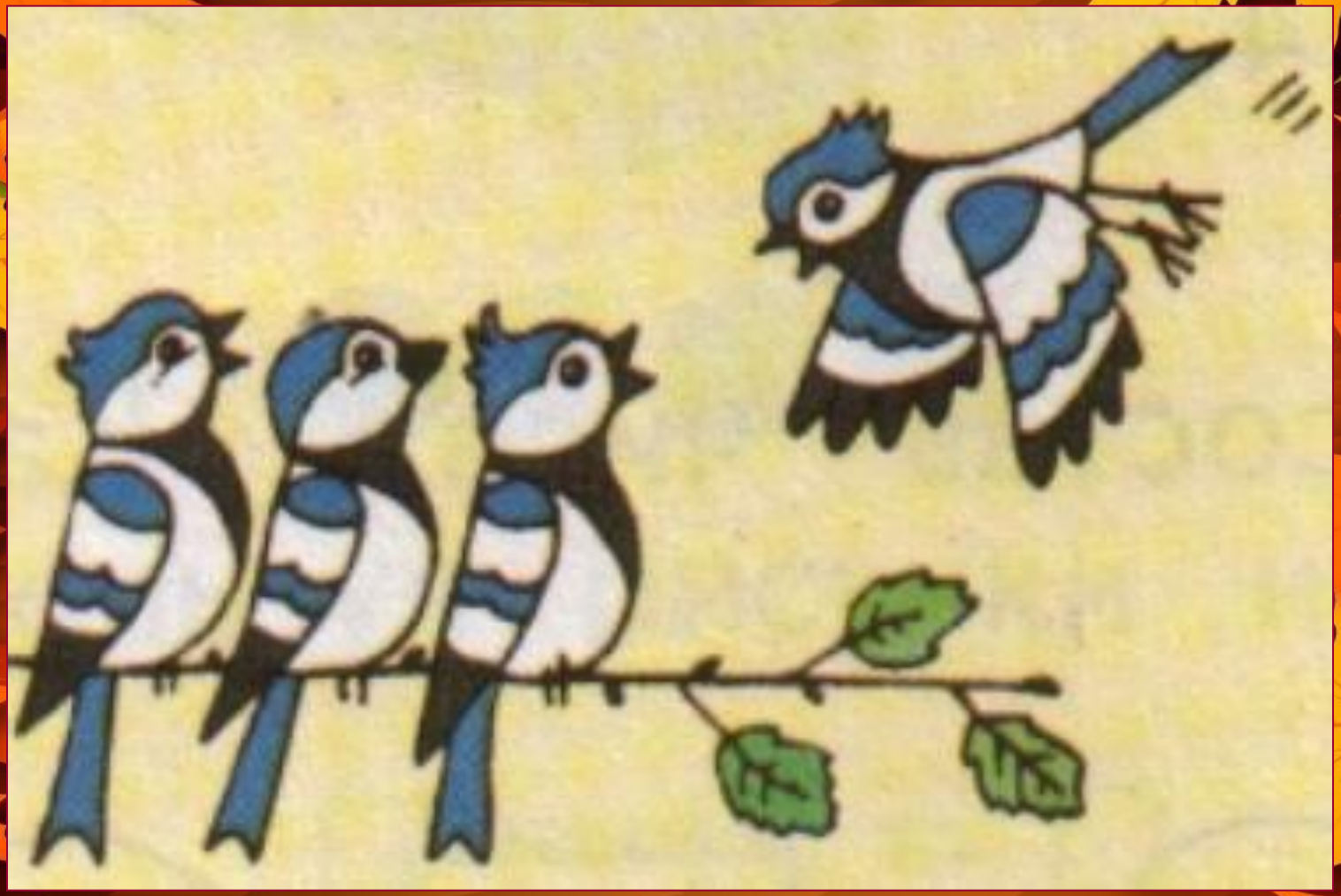

$3 + 1 = 4$

$3 < 4$

www.7oom.ru

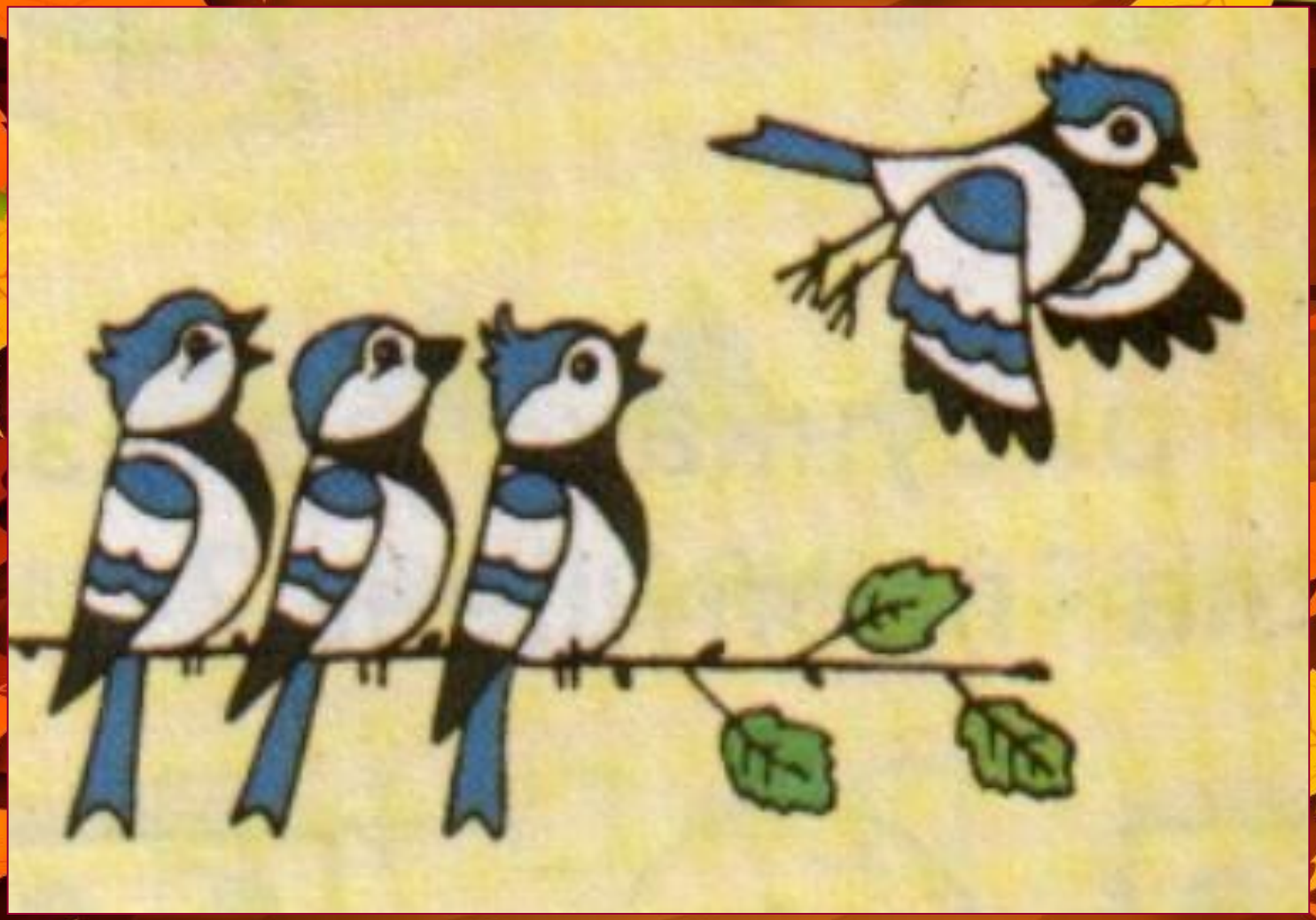

4 – 1 = 3

4 > 3

www.7oom.ru

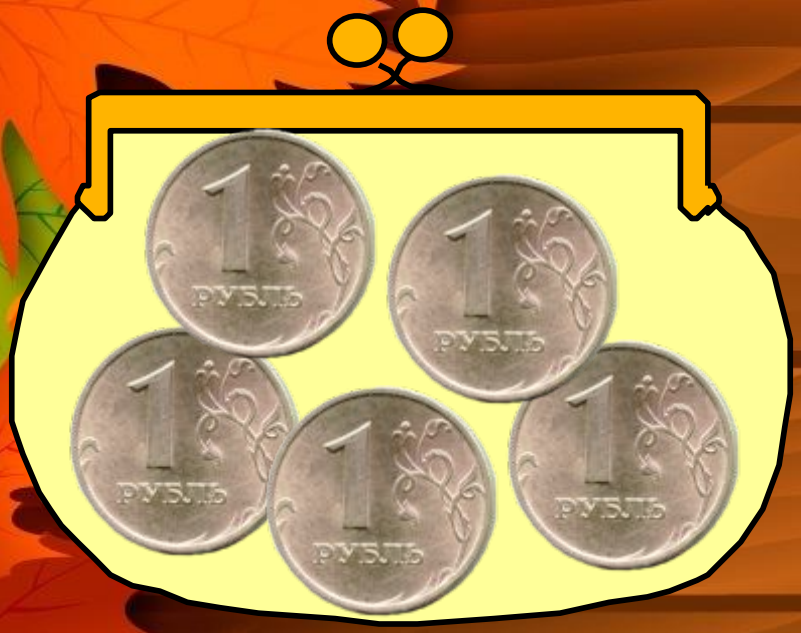

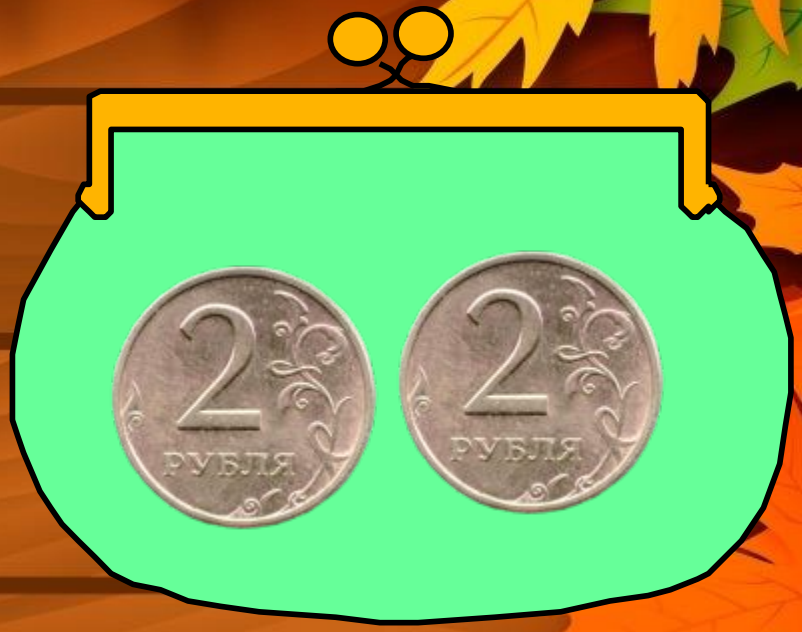

5 =

www.7oom.ru

www.7oom.ru

Какое время показывают часы? Допиши нужные цифры.

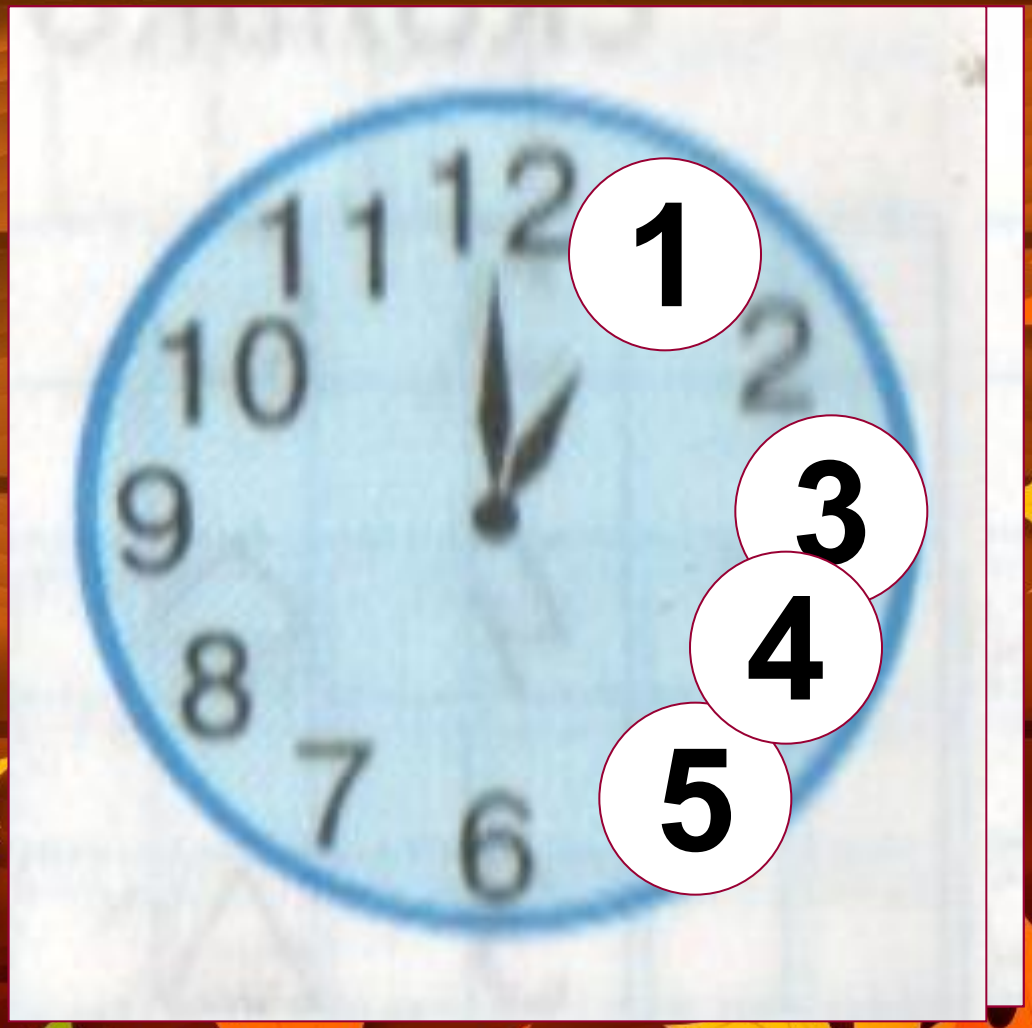

www.7oom.ru

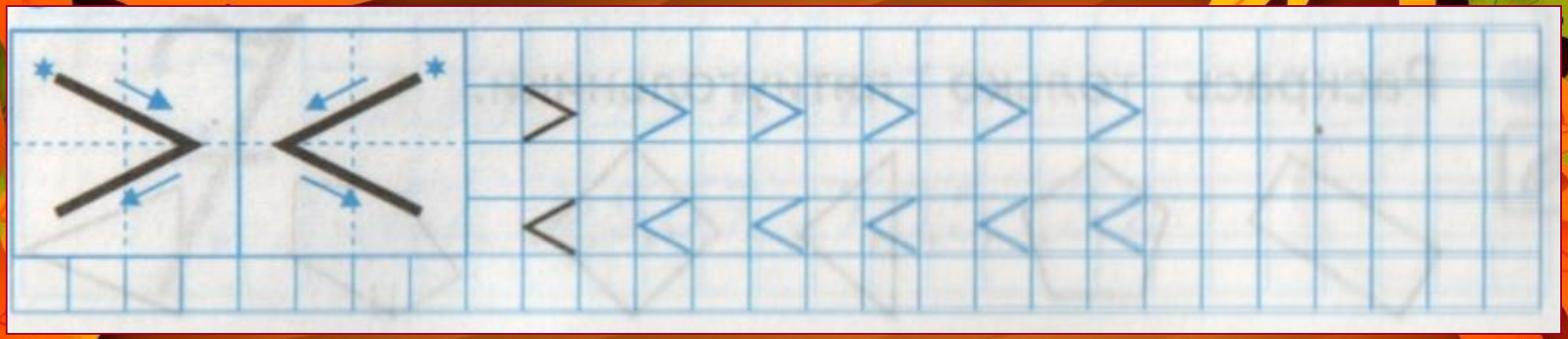

www.7oom.ru

Спасибо за урок!

www.7oom.ru