Тема урока: «Связь между сложением и вычитанием. Раньше, позже»

Цель: 1) Закрепить действия сложения и вычитания групп предметов, сформировать способность к записи взаимосвязей между ними в знаковой форме;
2) Тренировать способность к перечислению предметов в заданном порядке, установить связь между порядковыми и количественными числительными;
3) Уточнить пространственно-временные отношения «выше» – «ниже», «раньше» – позже», тренировать способность к квалификации предметов.

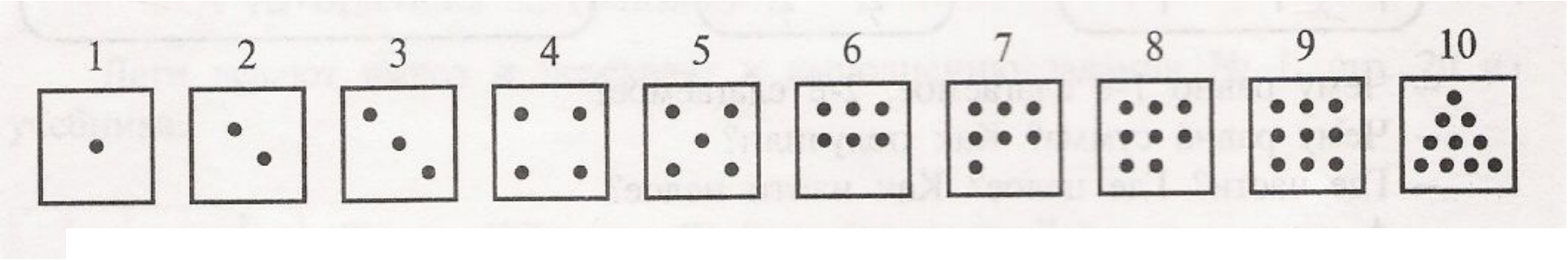

… 2 … 4 … 6 … 8 … 10

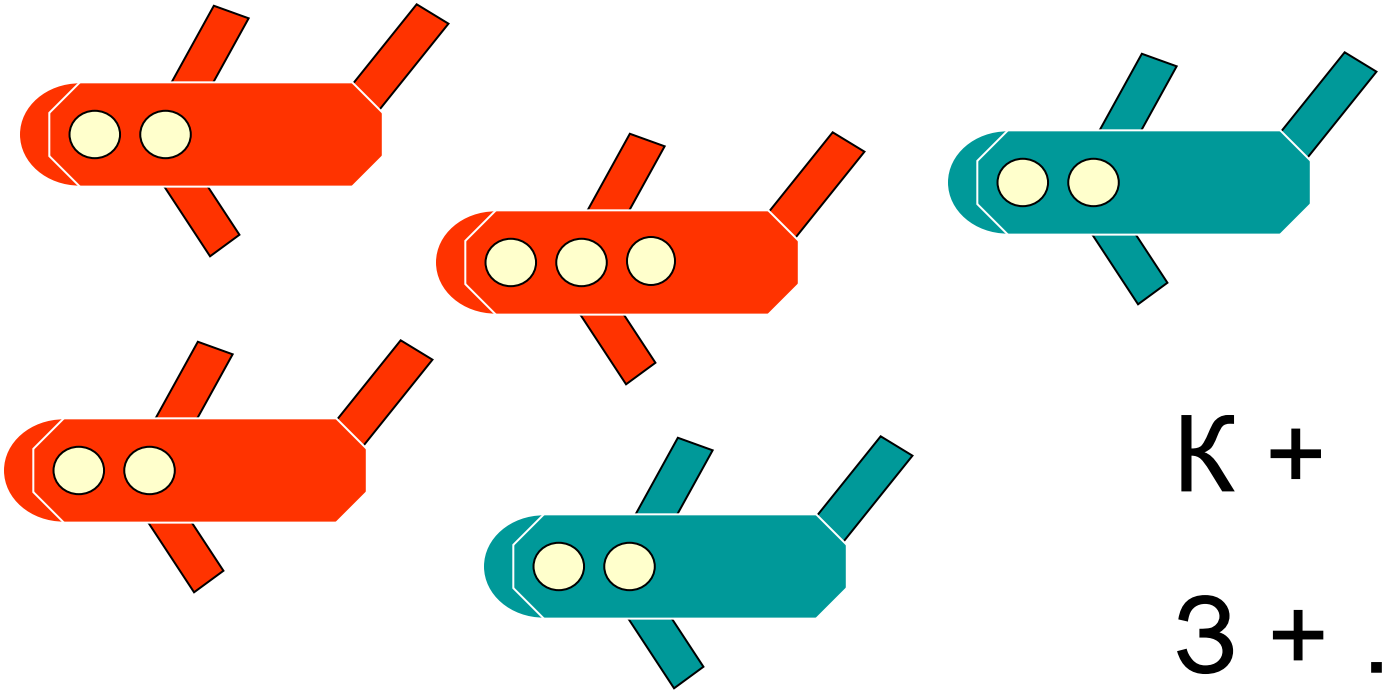

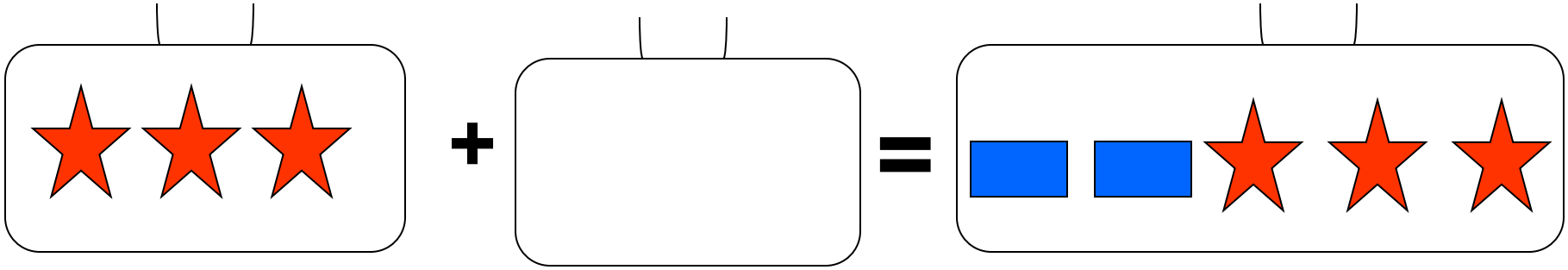

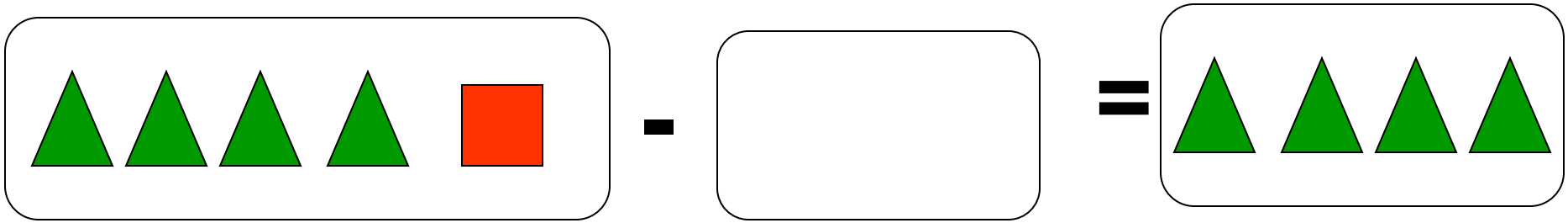

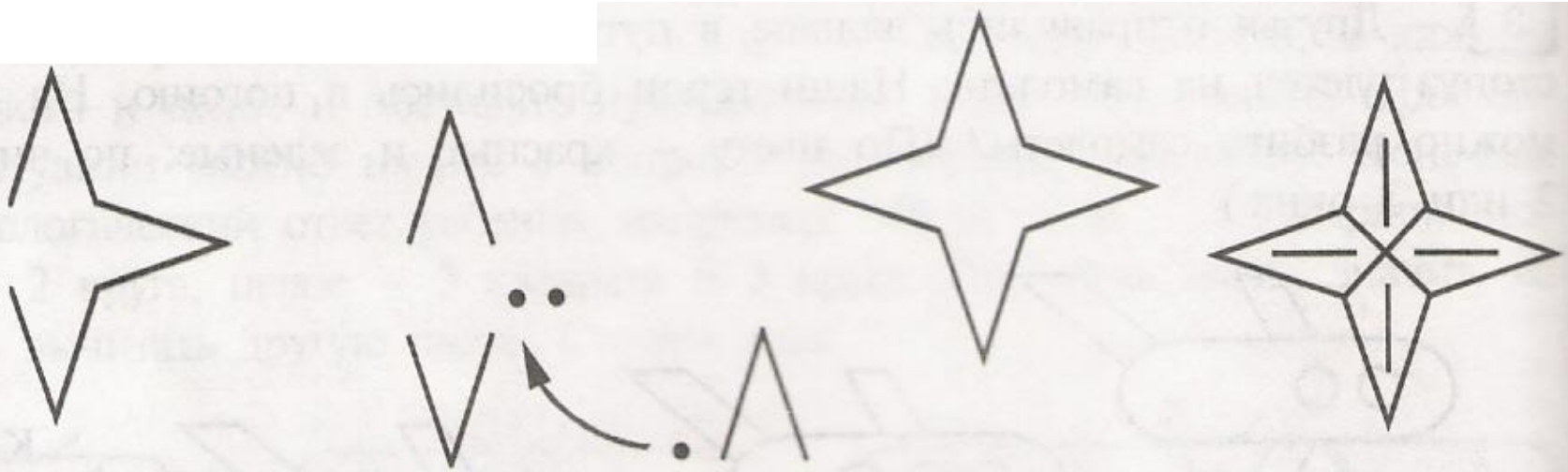

К + З = С

З + … = С

С – К =

С - … =

Урок 15, №1, стр. 24.

1

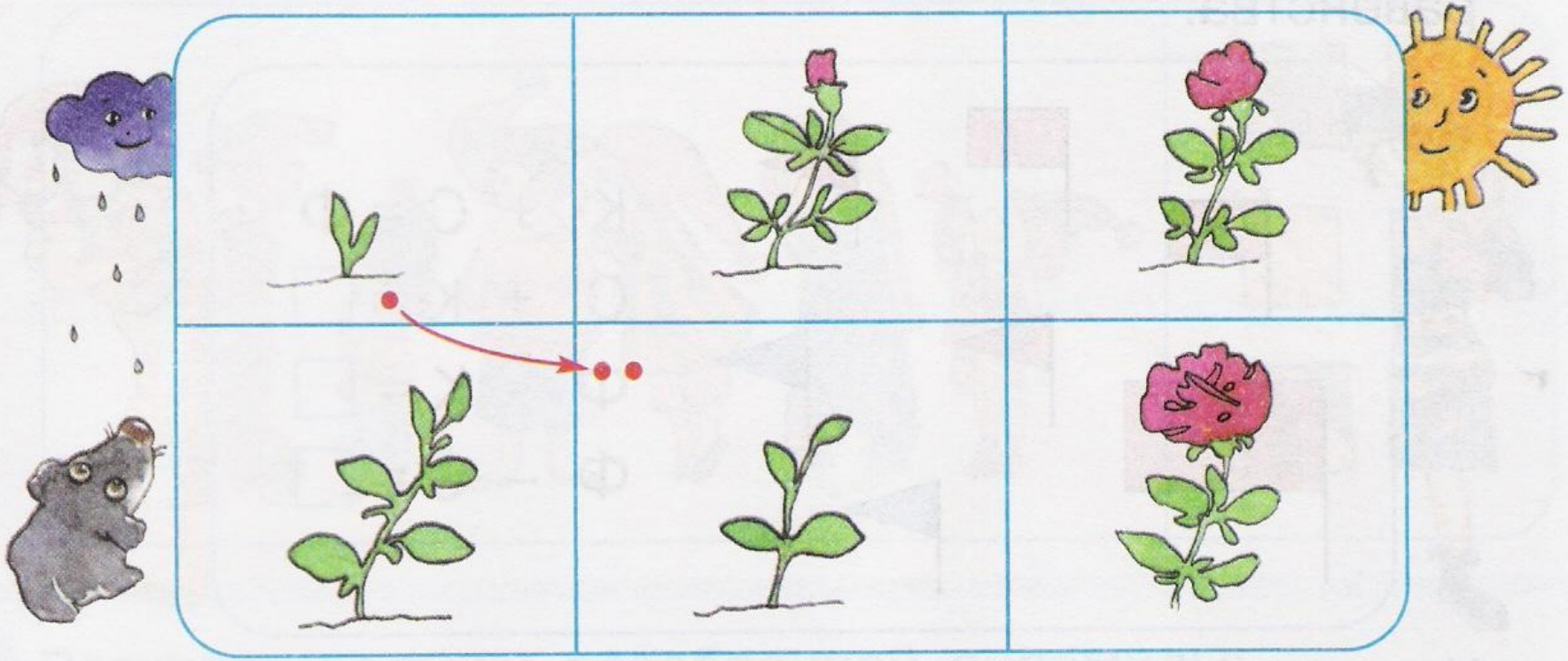

Что было раньше, а что позже?

2

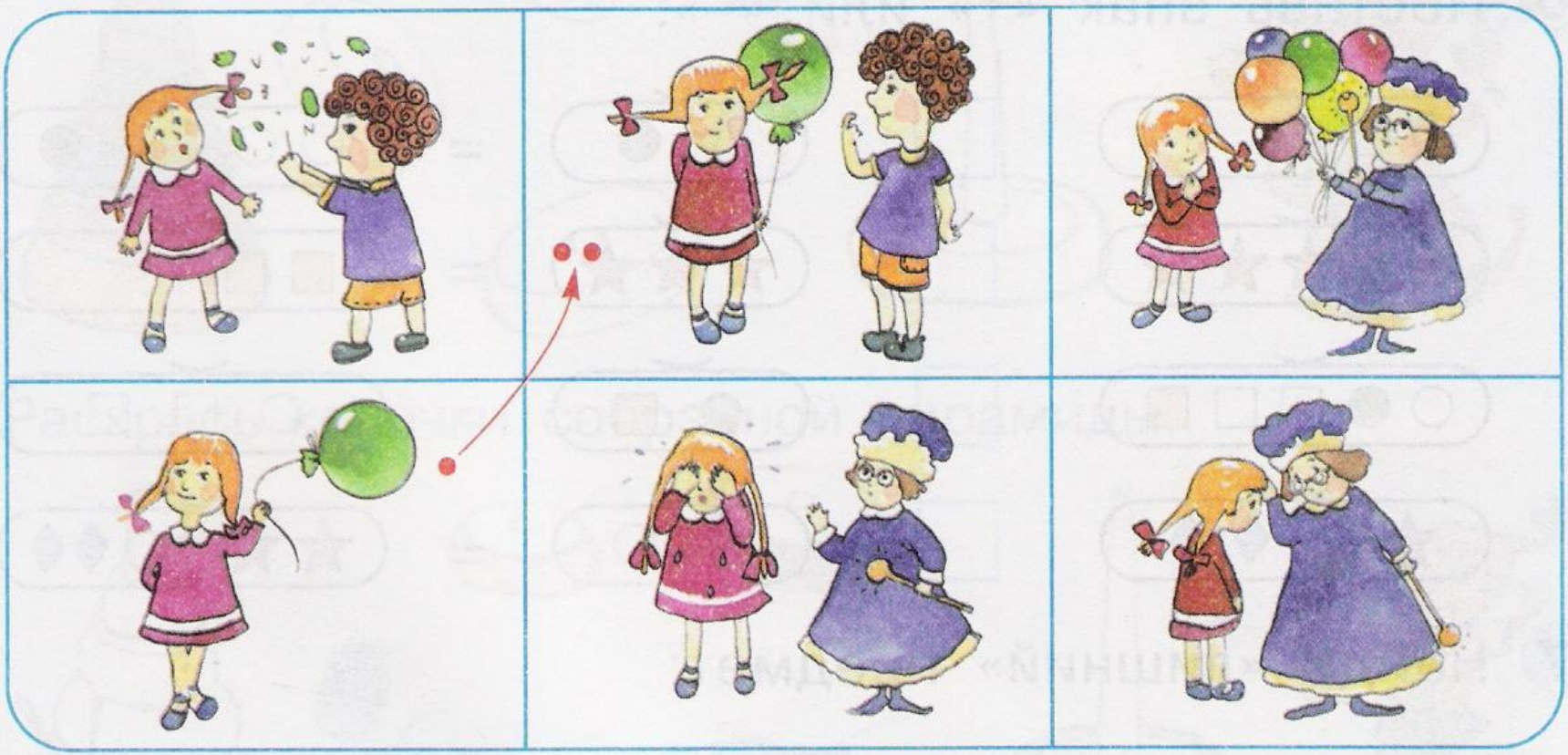

Расскажи, как всё было:

3 Положи фигуры в пустые мешки:

а) 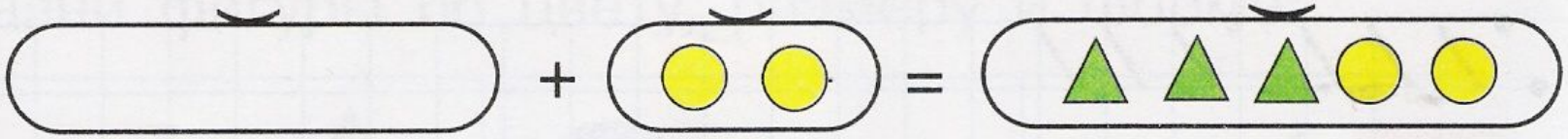

б) 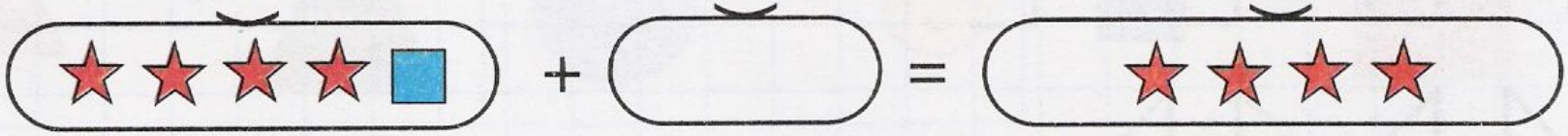

4

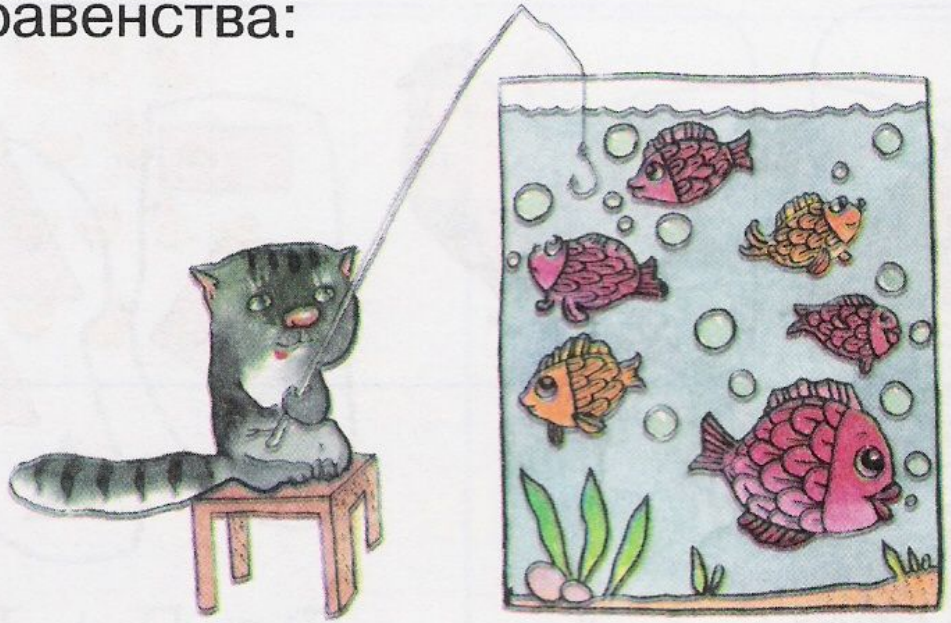

Разбей рыбок на группы по размеру и составь равенства:

Б + М = Р

М + □ = □

Р – Б = □

Р – □ = □

На какие ещё группы можно разбить этих рыбок?

5

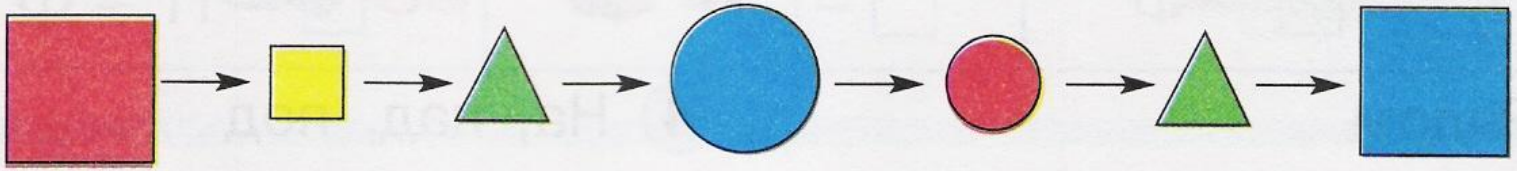

Что изменилось?

6

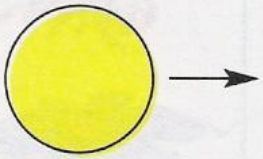

Измени цвет, форму и размер:

7

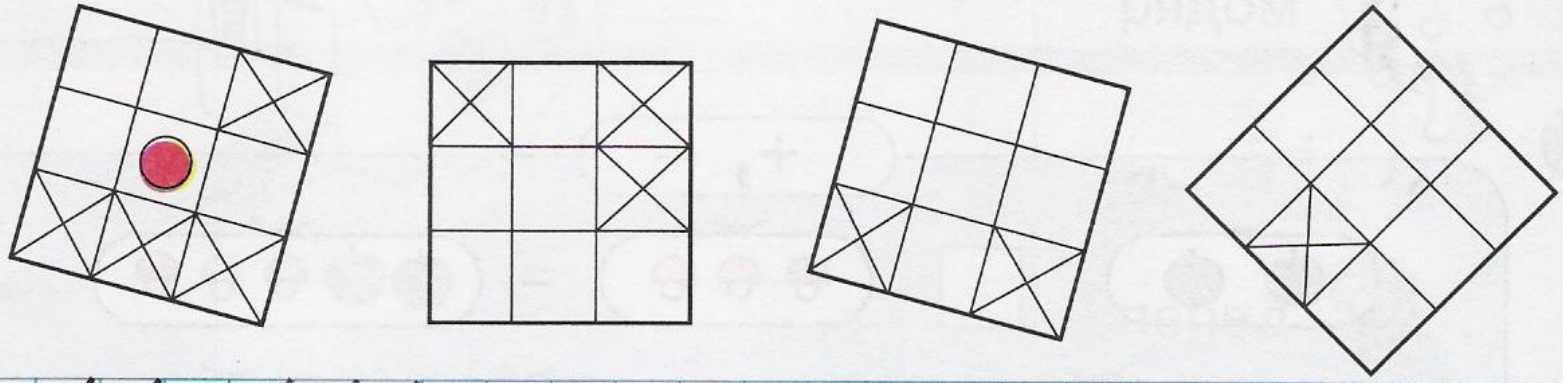

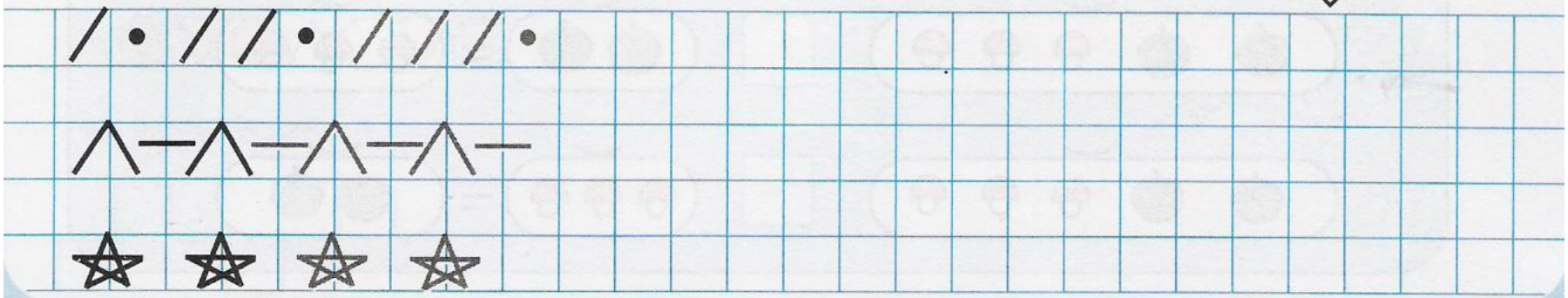

Сделай рисунки одинаковыми: