МАТЕМАТИКА

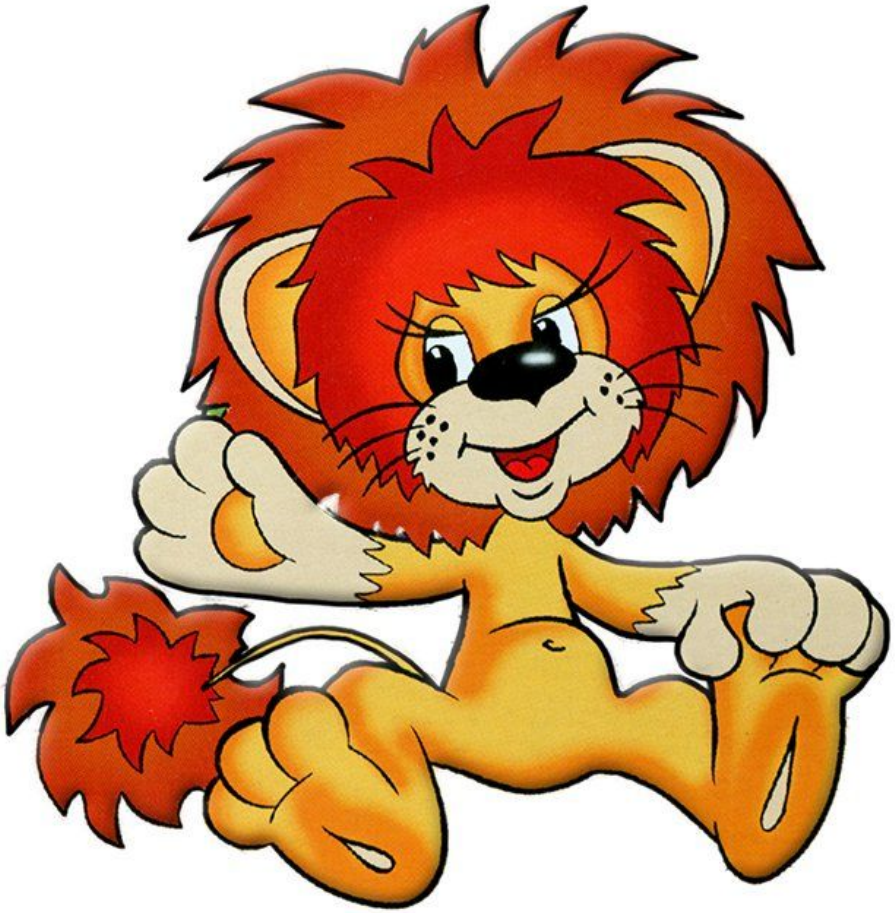

ФИГУРЫ:
-ПЛОСКИЕ;
-ОБЪЕМНЫЕ.

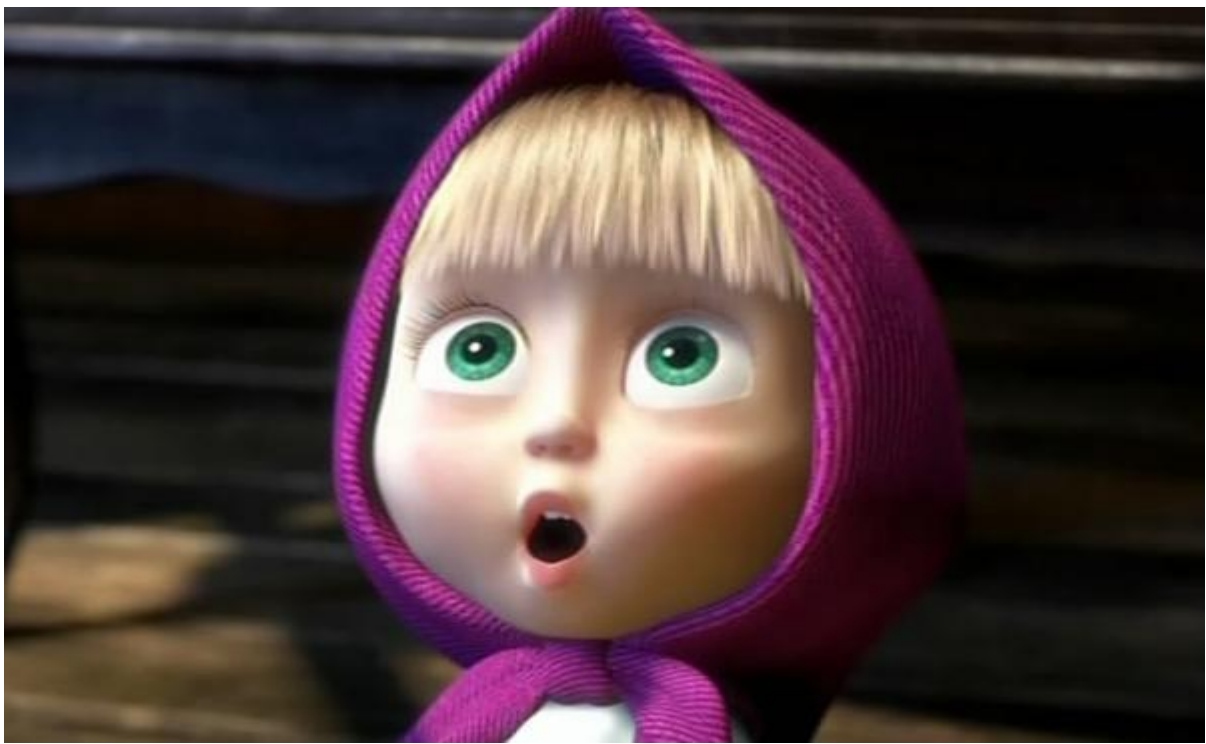

ОБЪЕМНЫЕ ФИГУРЫ

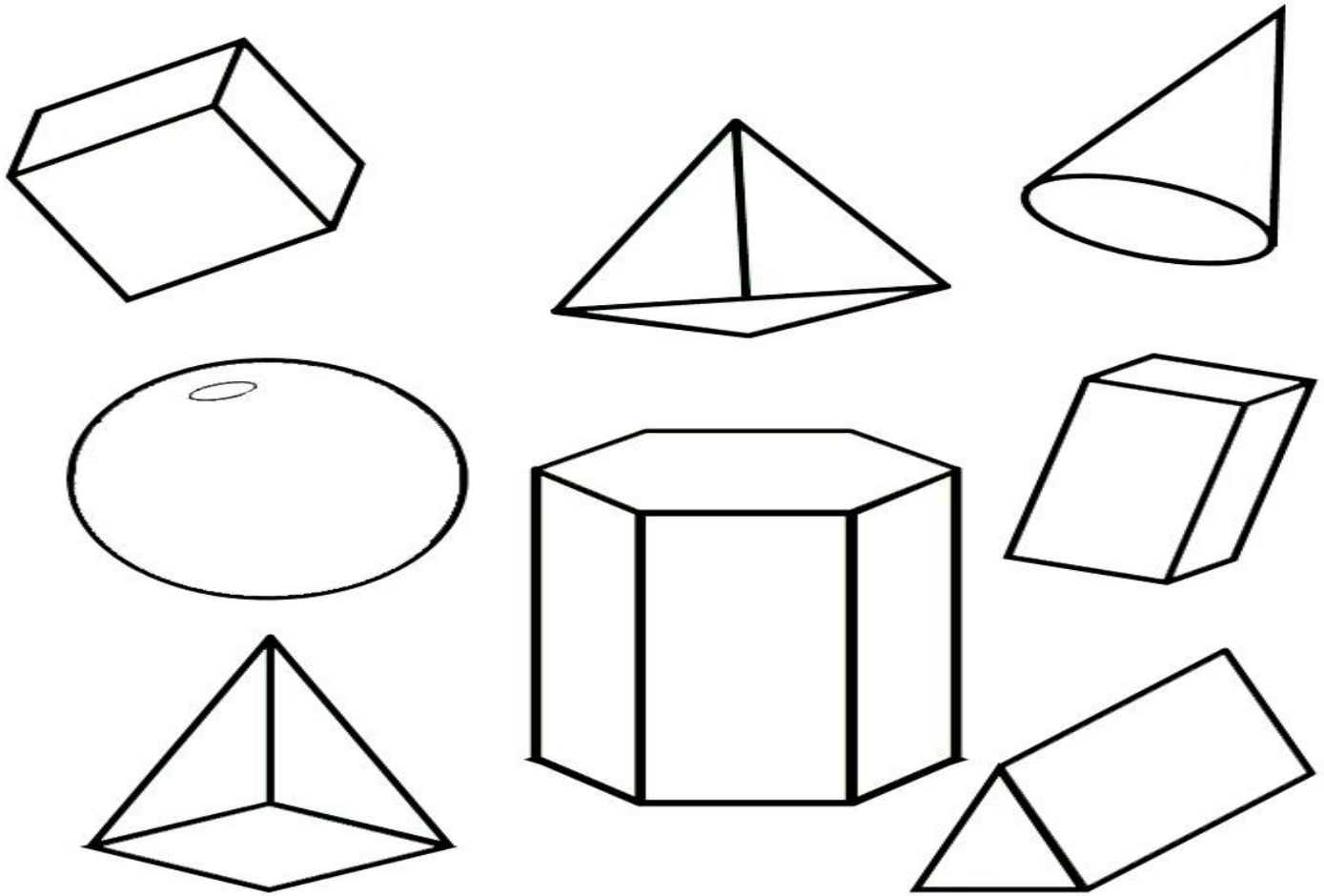

Deti-Online.com

ПЛОСКИЕ ФИГУРЫ:

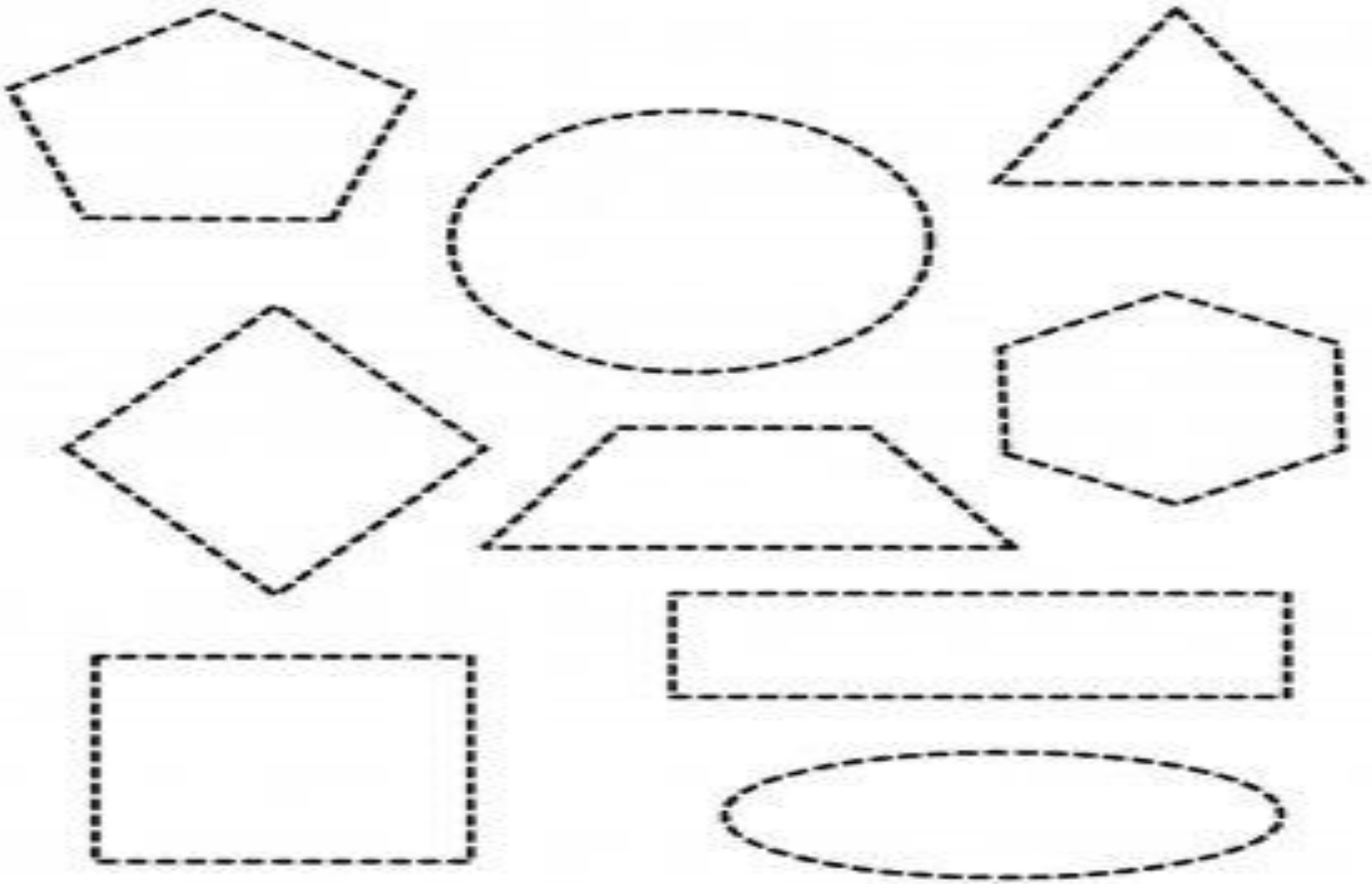

ТЕМА УРОКА: «ОБЪЕМ И ПЛОЩАДЬ».

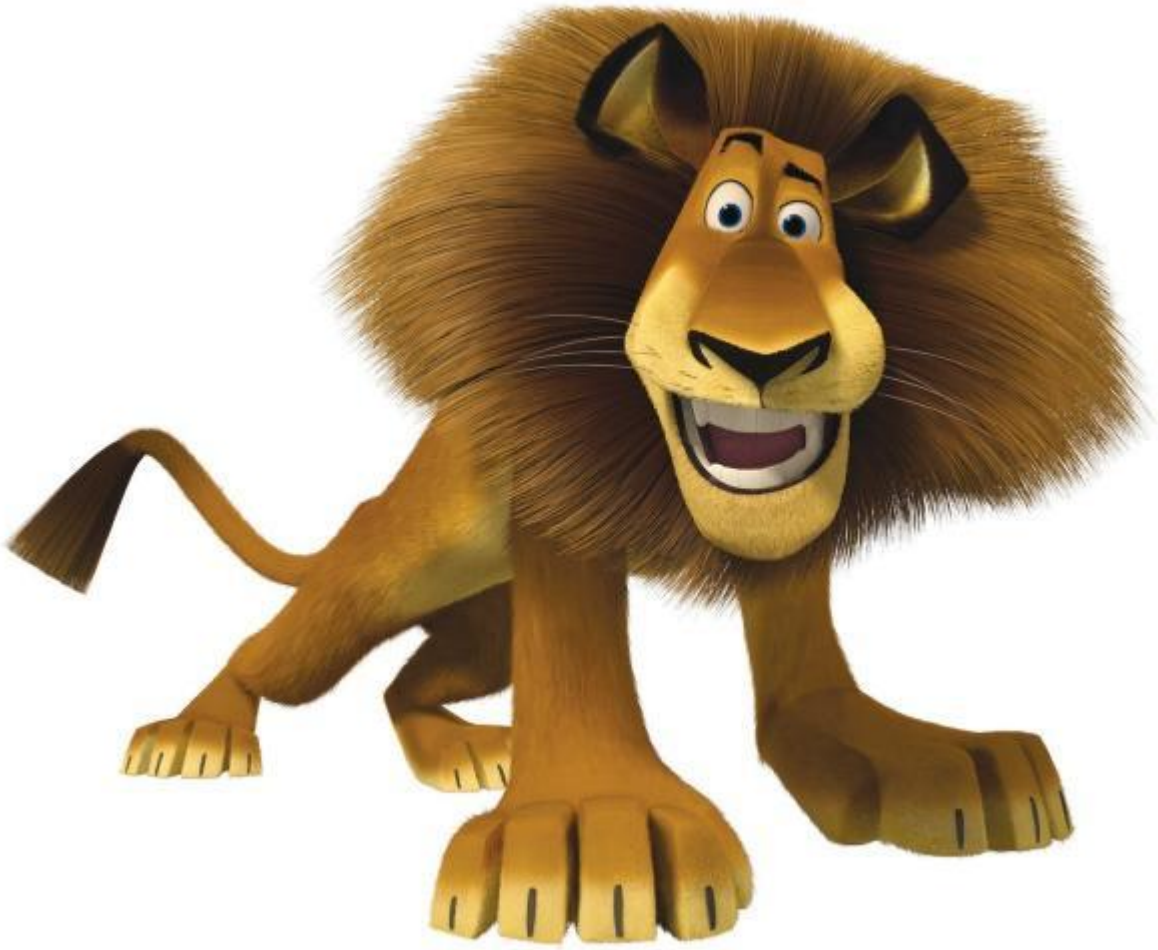

ЦЕЛЬ: -ОТЛИЧАТЬ…
-НАЗЫВАТЬ…
-ЧЕРТИТЬ….
-НАЗЫВАТЬ…
-ПОВТОРИТЬ…
-ЗАКРЕПИТЬ…

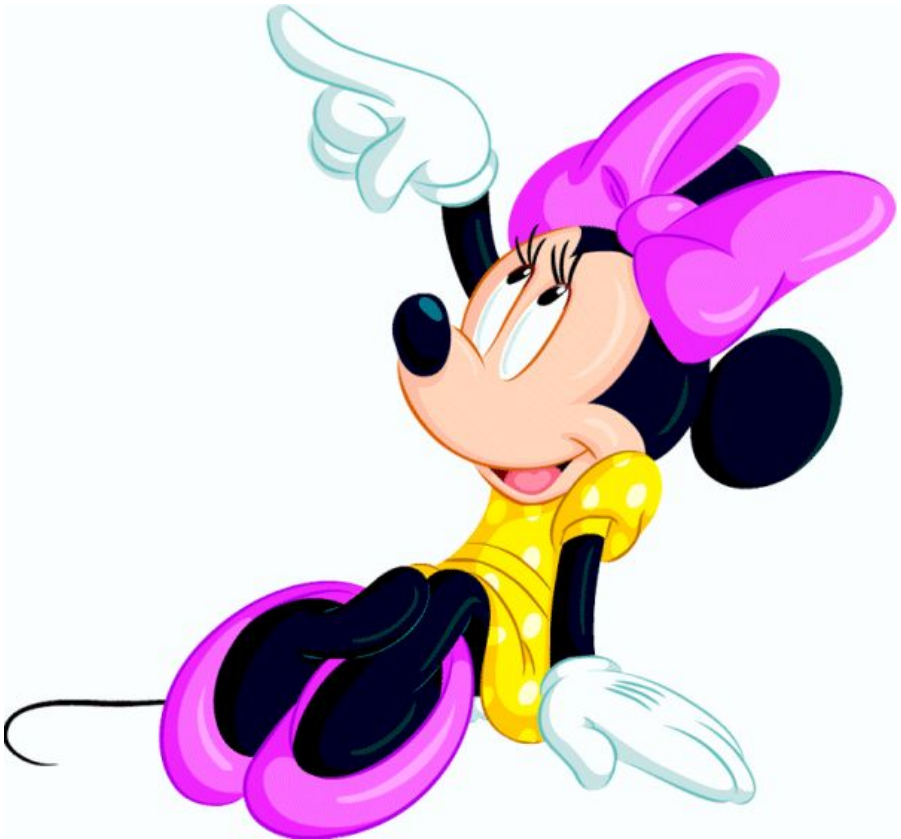

ПРОВЕРЬ СЕБЯ

1. *Шар*
2. *Конус*
3. *Цилиндр*
4. *Куб*
5. *Цилиндр*
6. *Шар*
7. *Призма*
8. *Усеченный конус*
9. *Усеченная призма*.

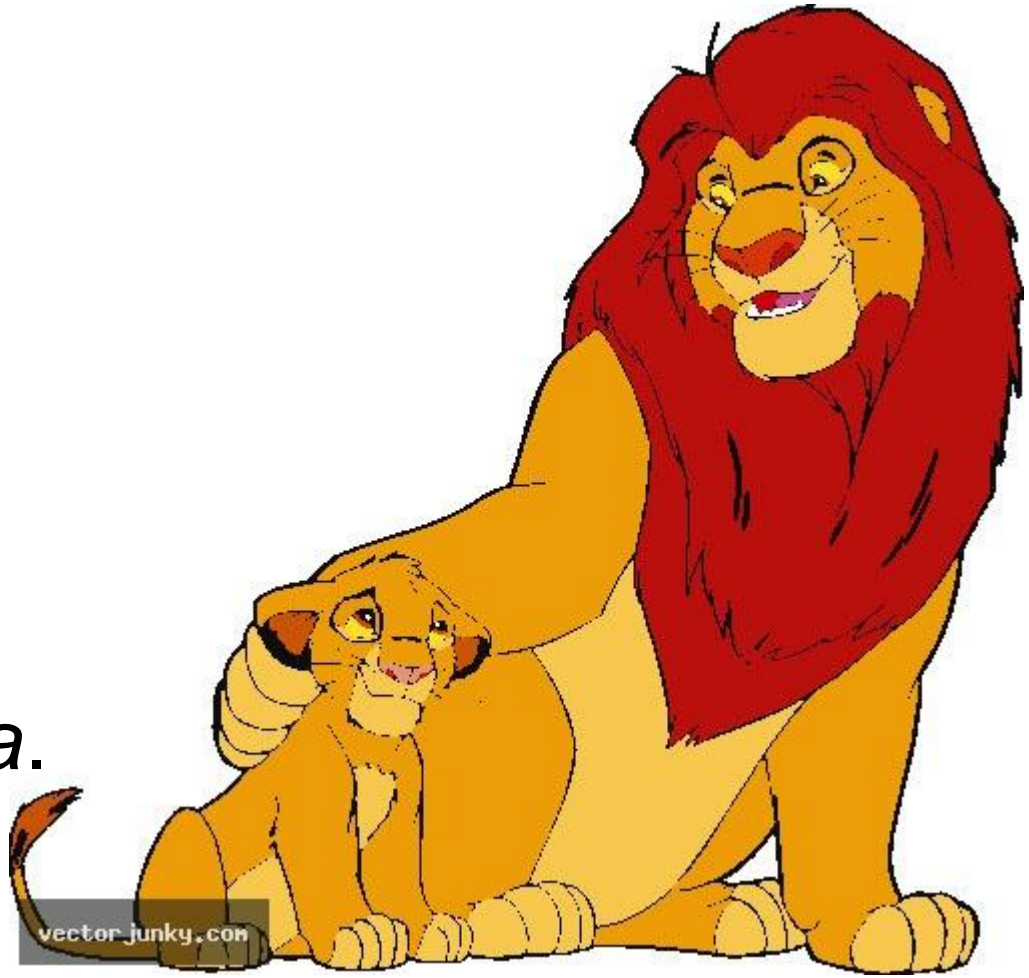

ОПЫТЫ

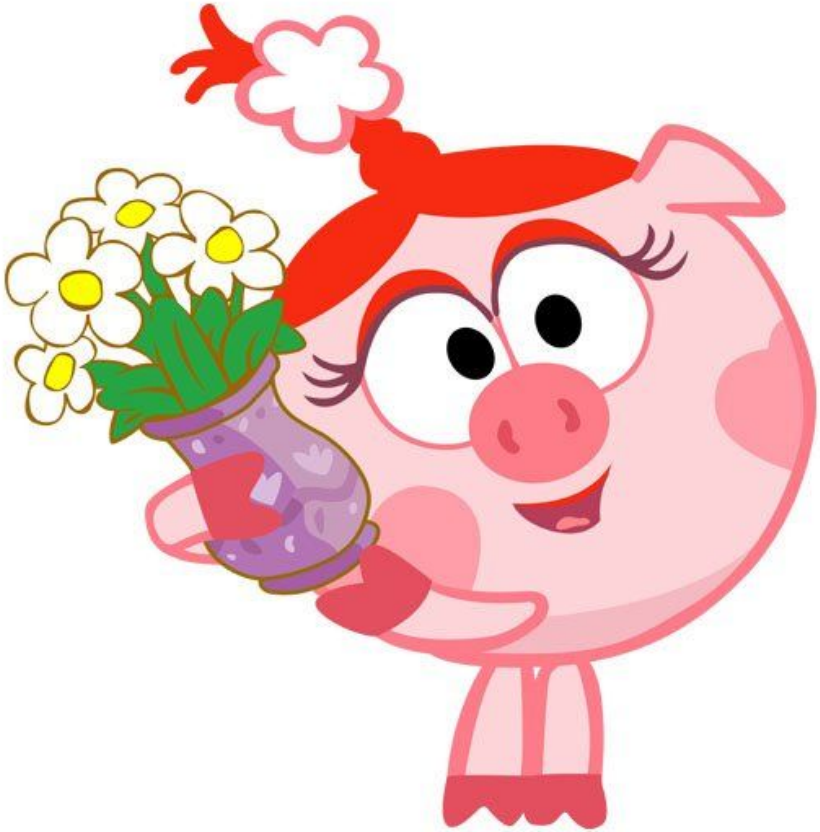

Равносторонний треугольник

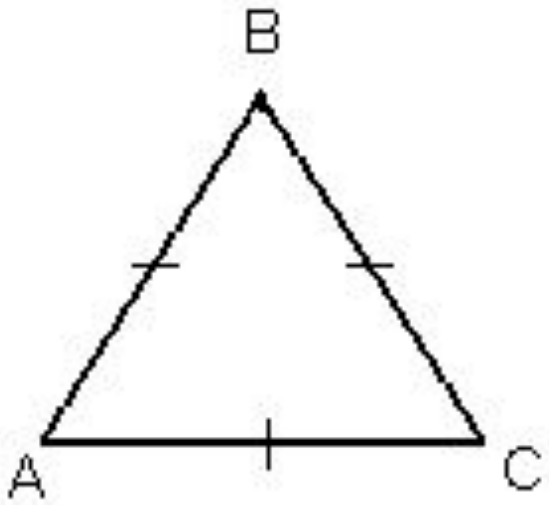

Куб

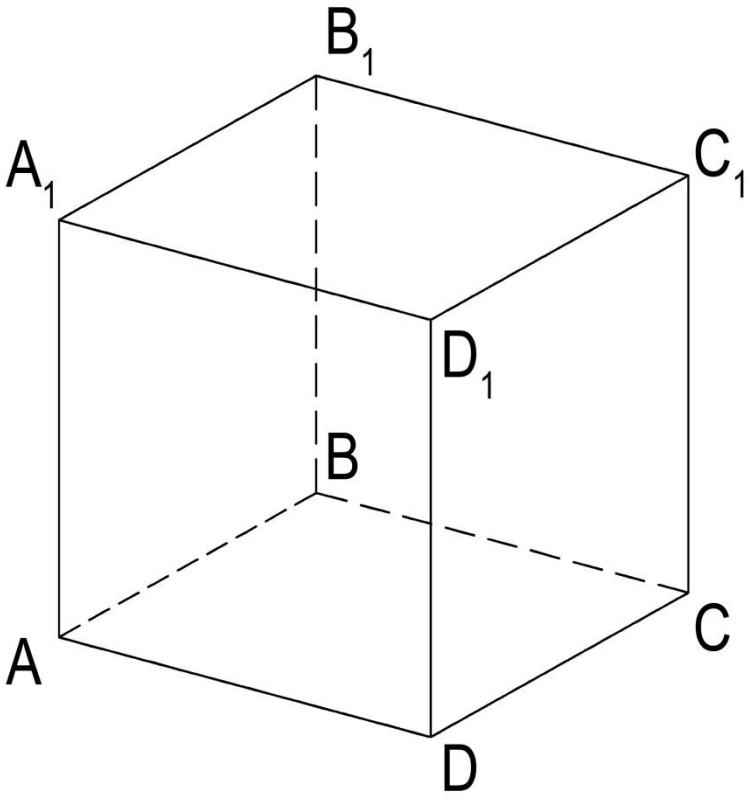

ФИЗМИНУТКА

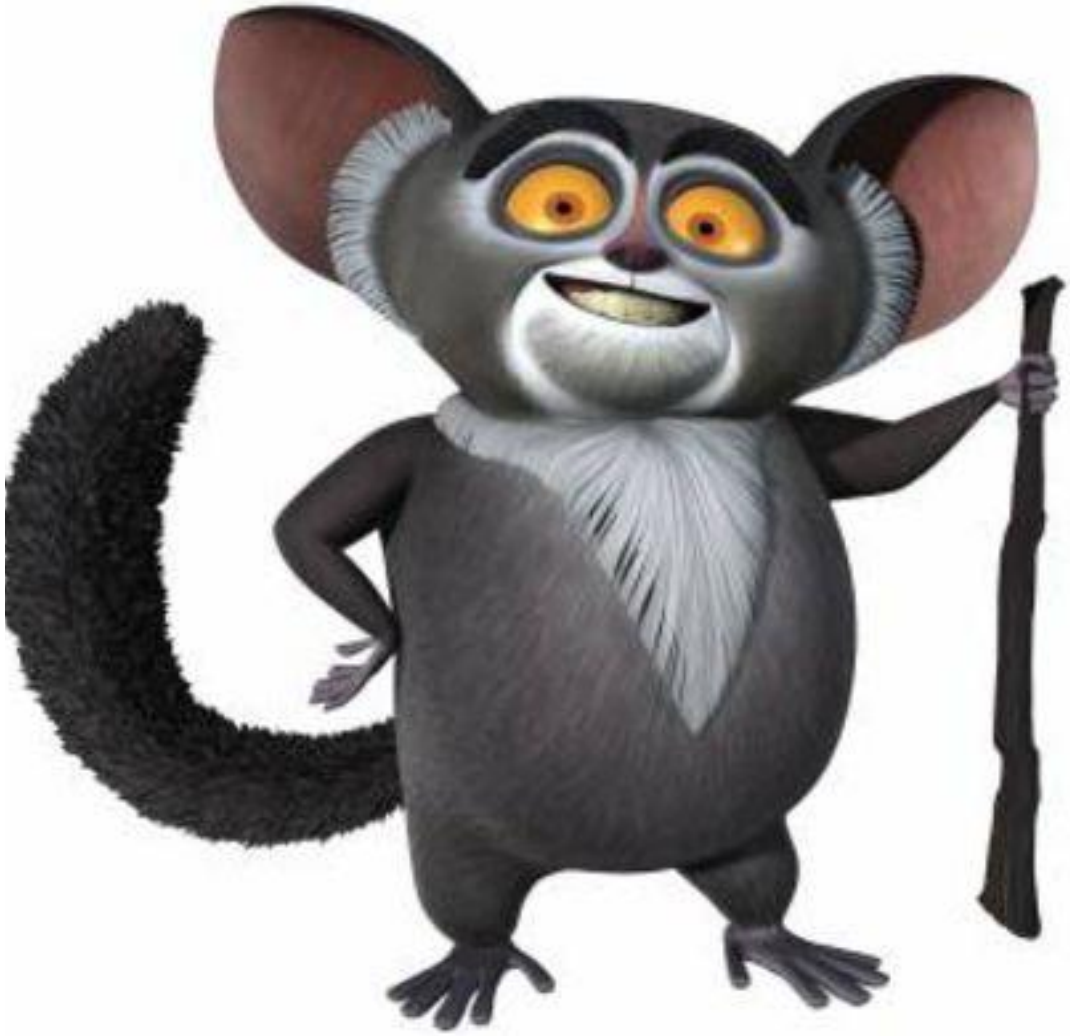

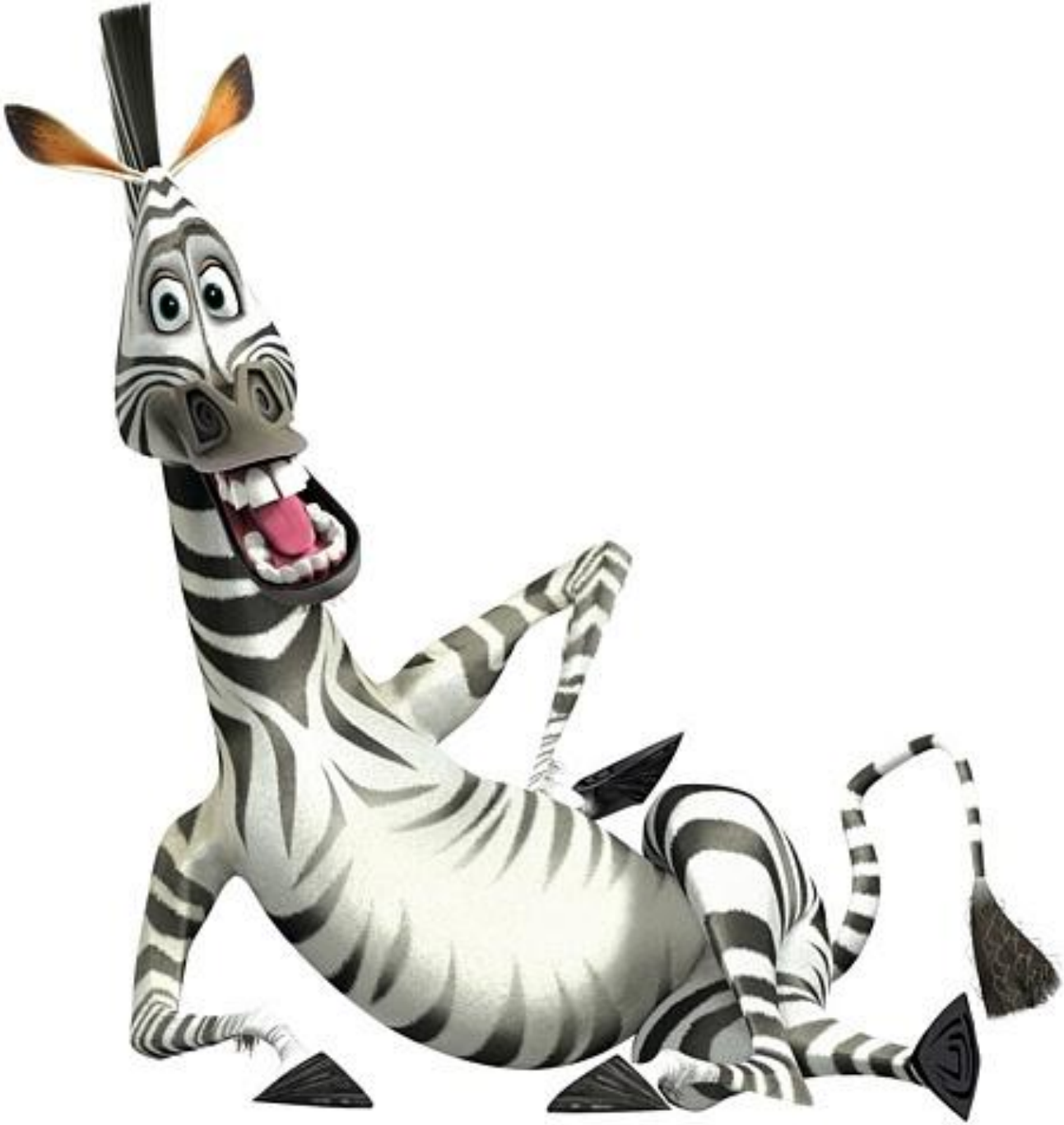

Итог урока

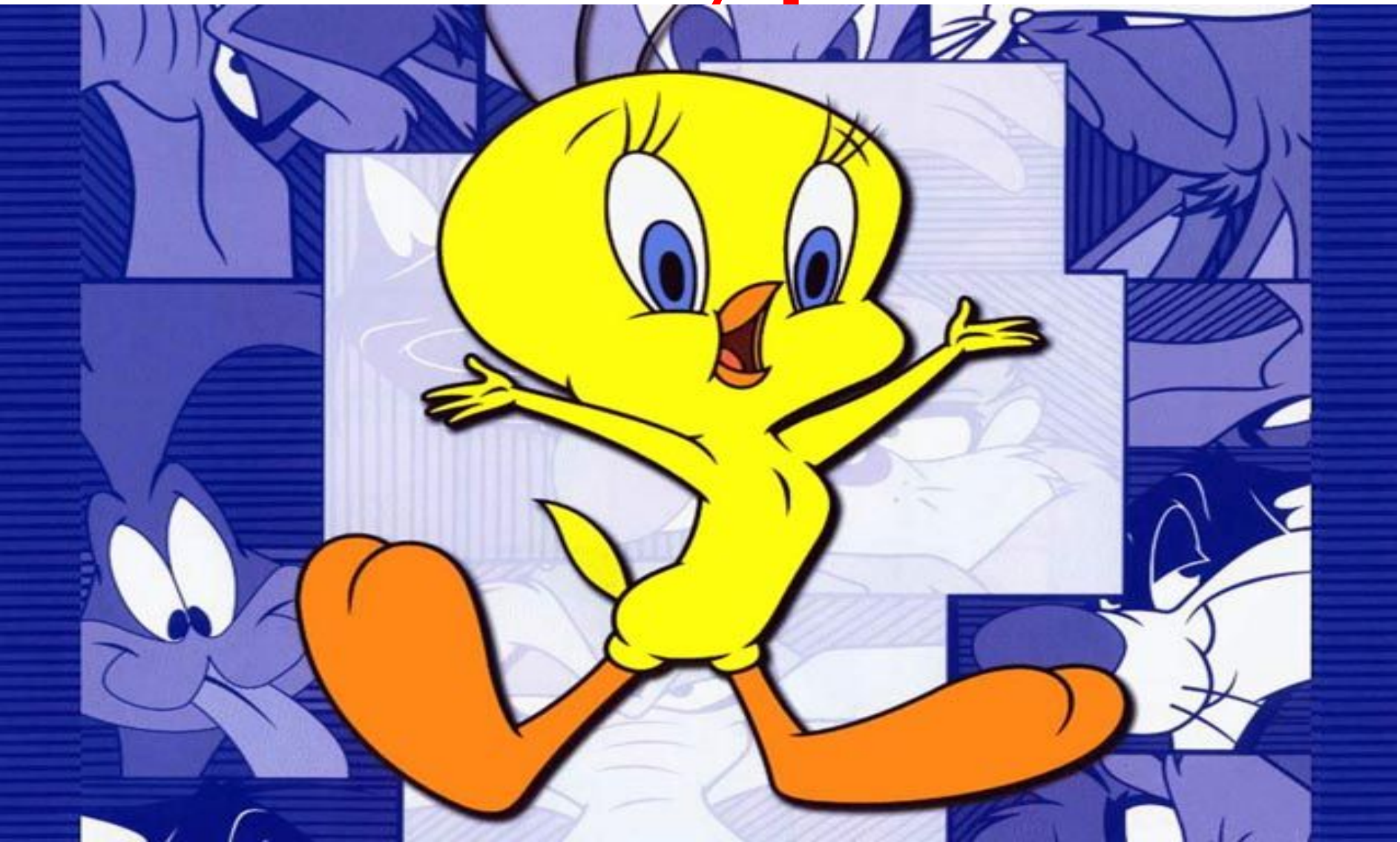