Окружающий мир
1 класс

2

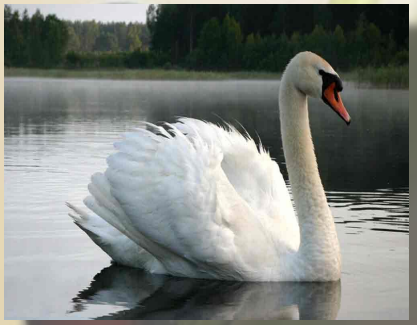

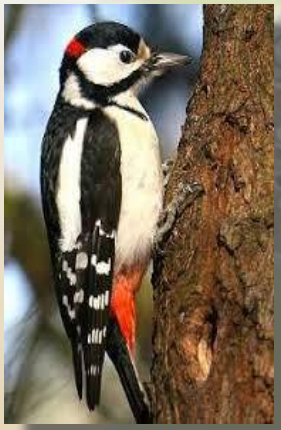

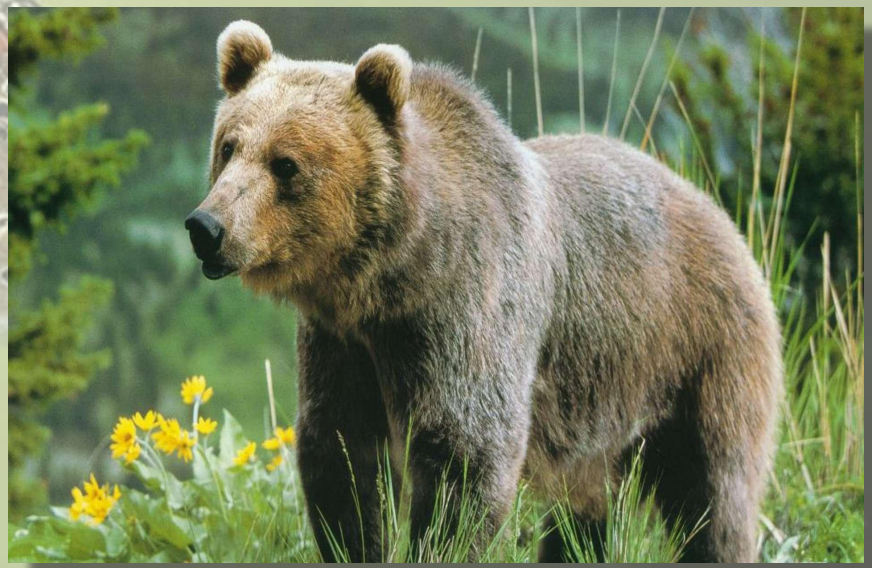

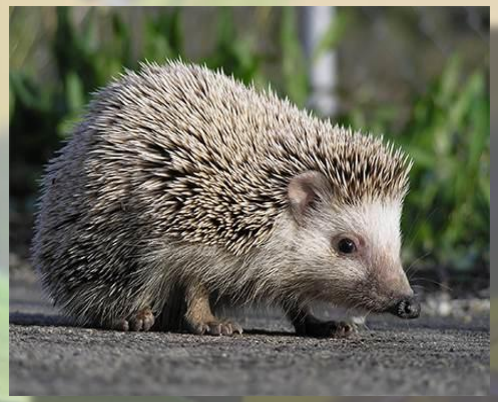

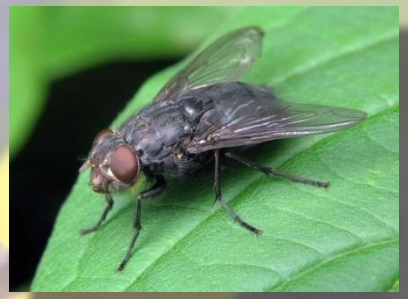

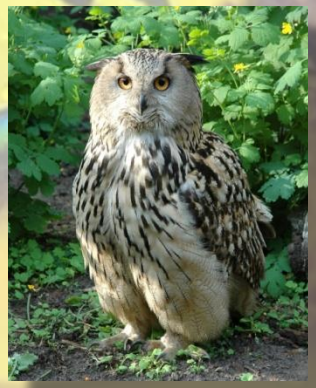

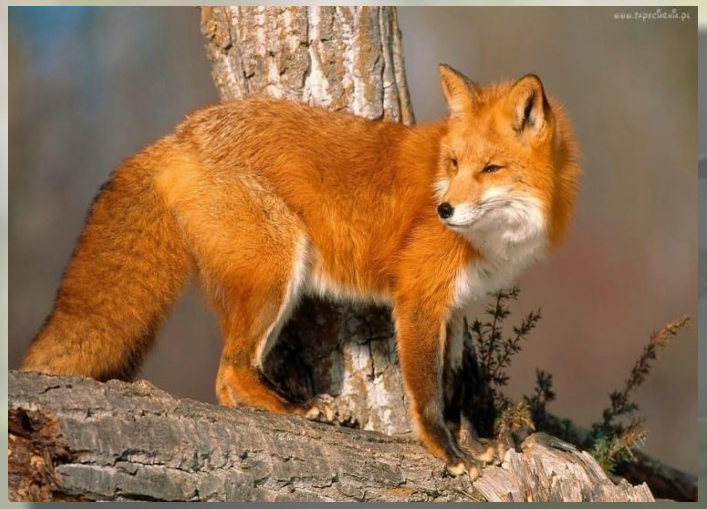

3

Млекопитающие звери

Число ног 4

Тело покрыто шерстью.

Кормят детенышей молоком.

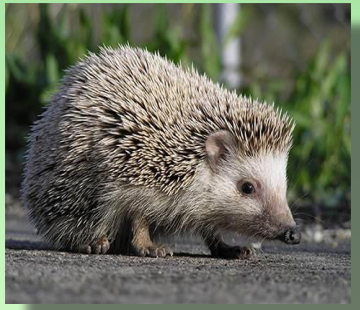

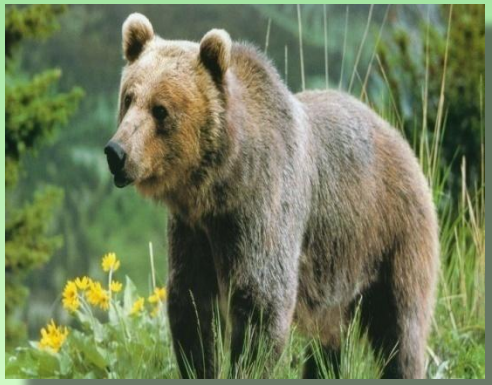

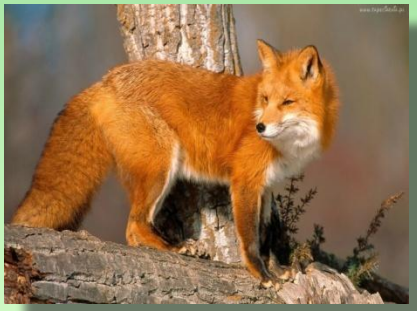

4

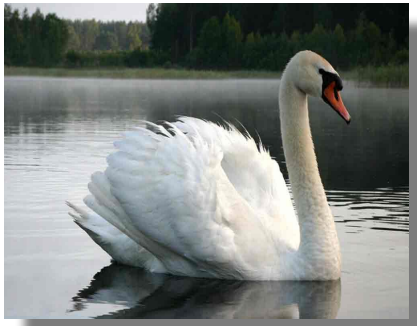

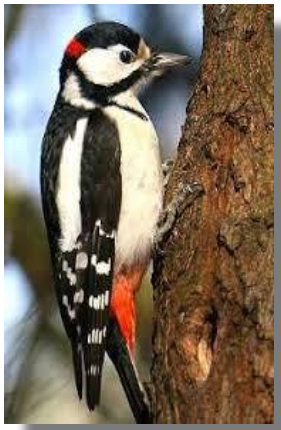

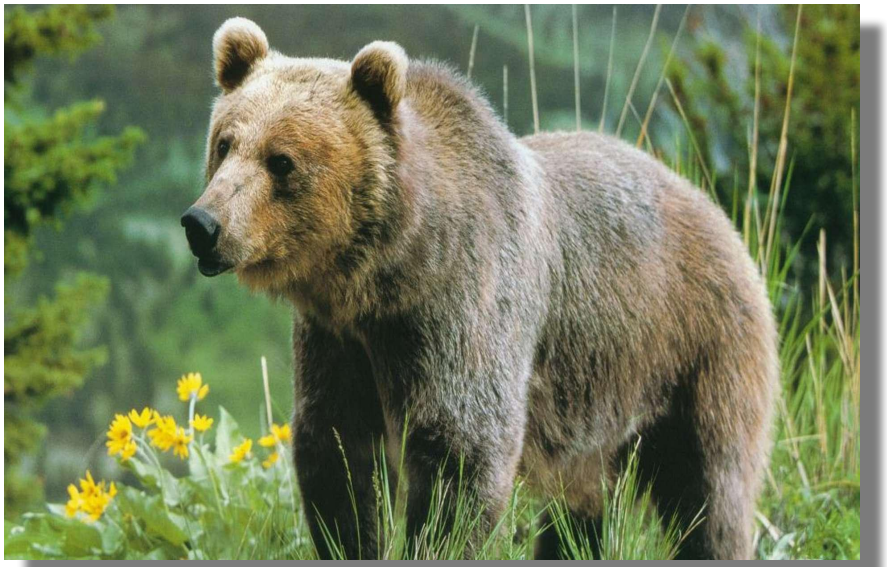

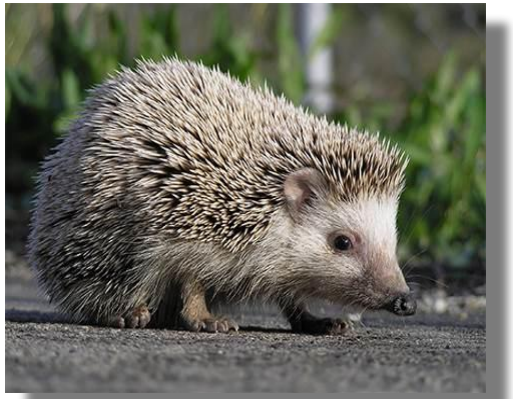

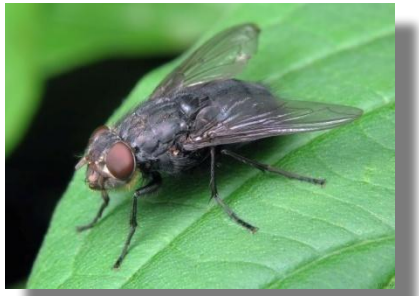

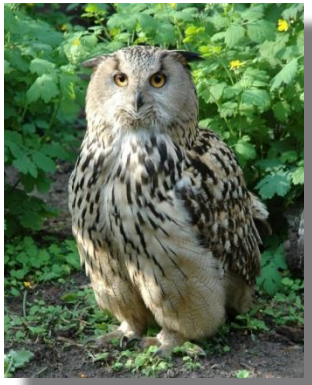

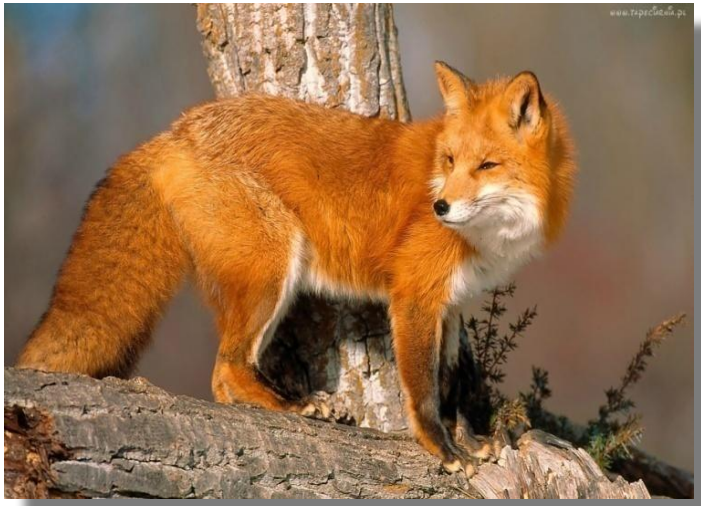

Птицы

Число ног 2

Тело покрыто перьями.

Есть клюв и крылья.

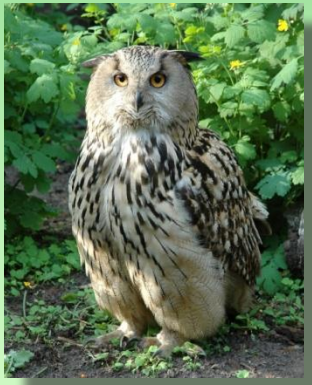

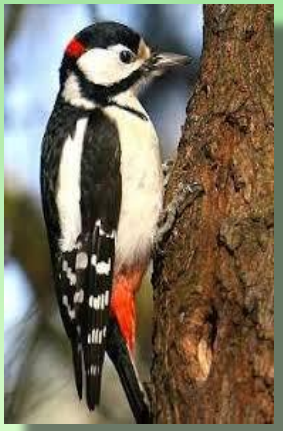

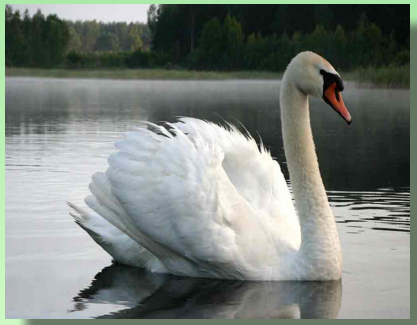

6

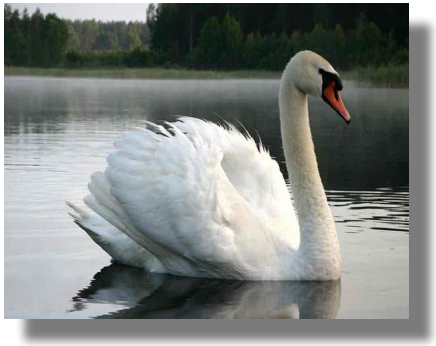

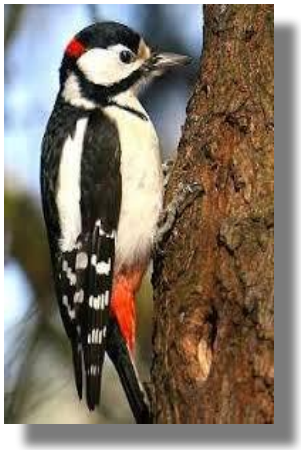

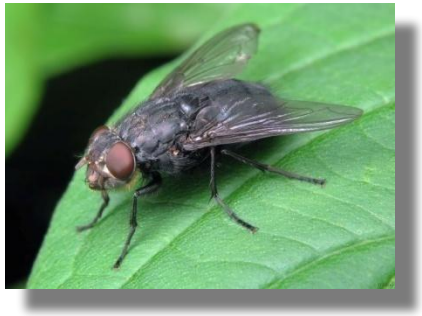

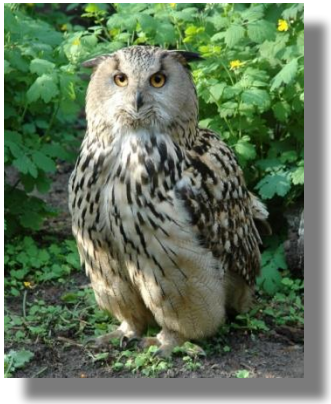

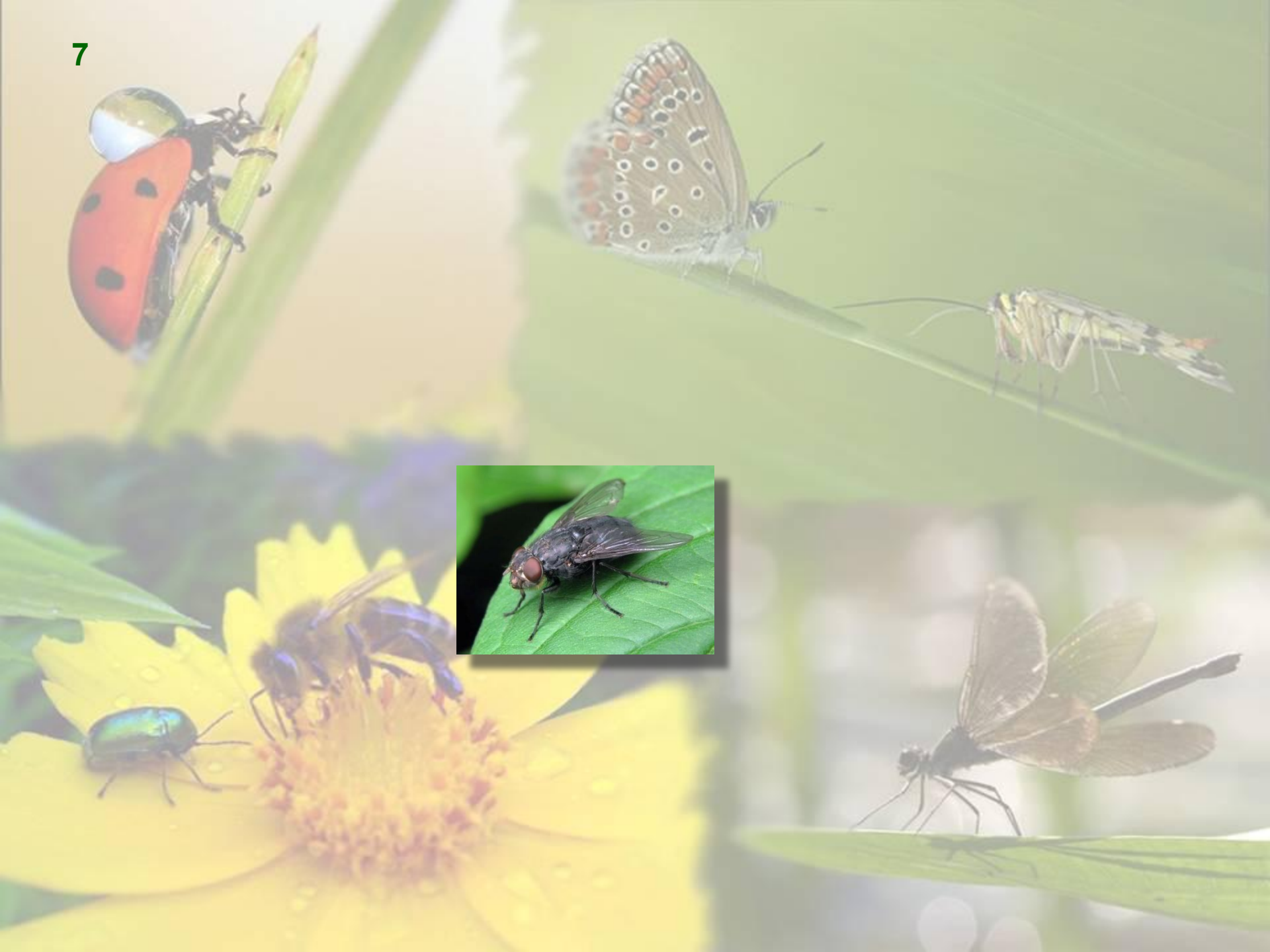

8

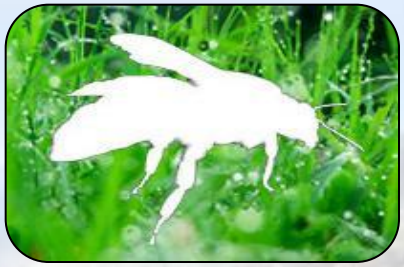

Разгадайте кроссворд

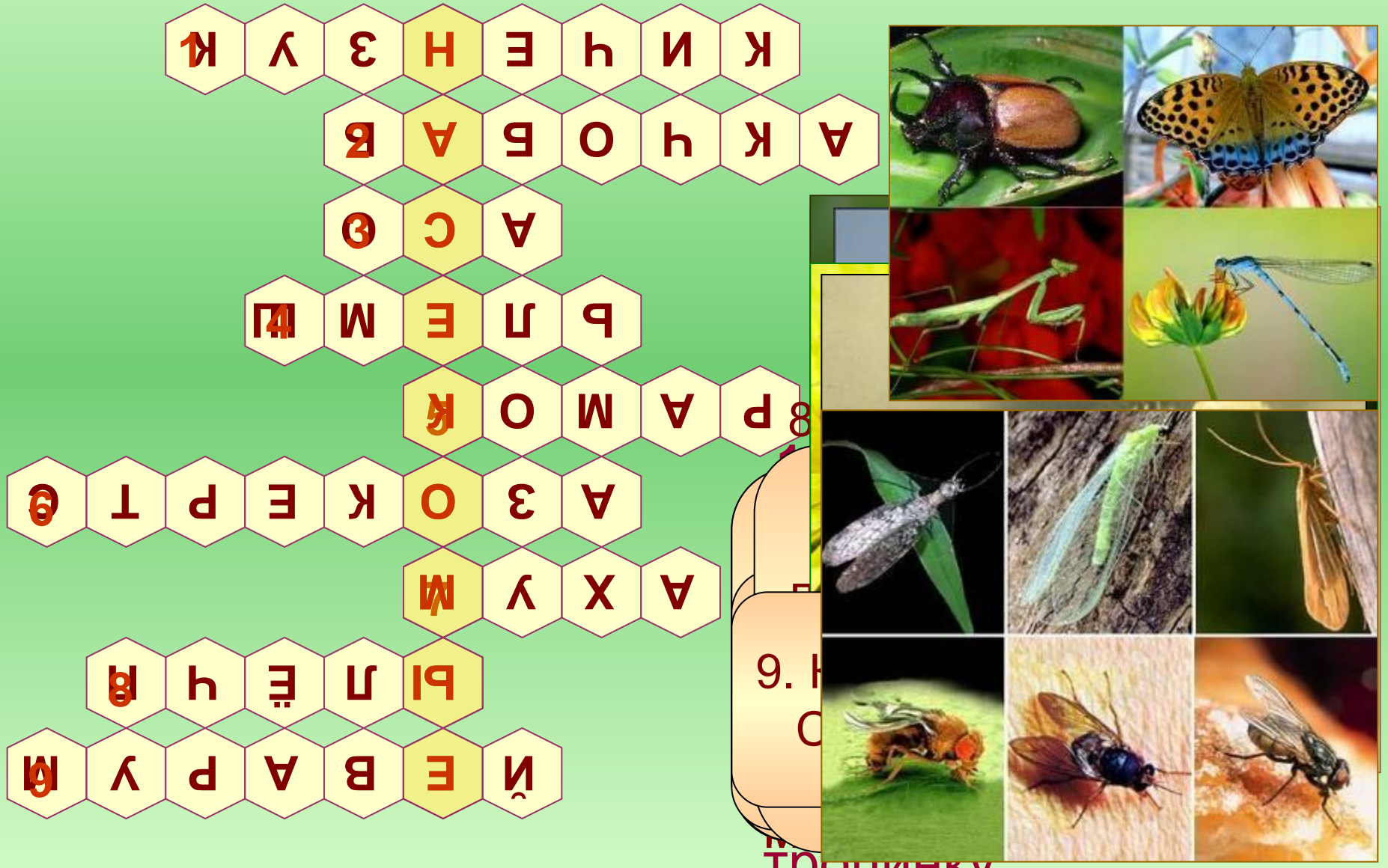

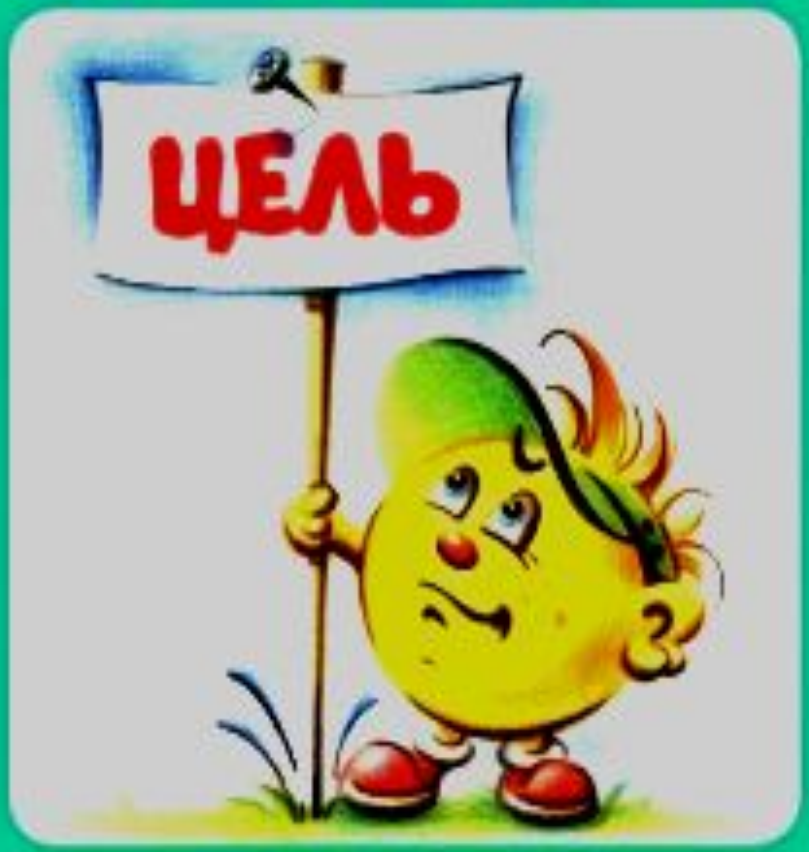
ЦЕЛЬ

Правила работы в паре

1. Работать вместе.
2. Выслушивать мнение других.
3. Предлагать свои идеи.
4. Делать общий вывод.

Найдите общие признаки

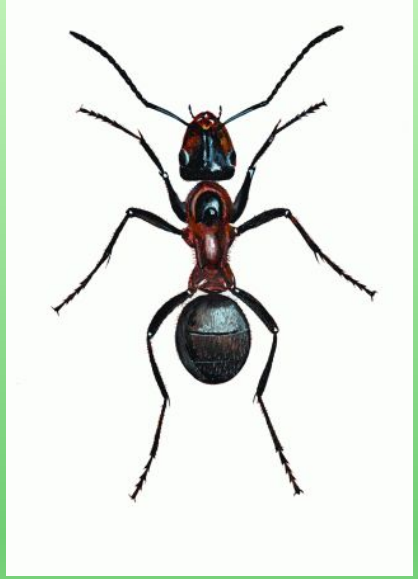

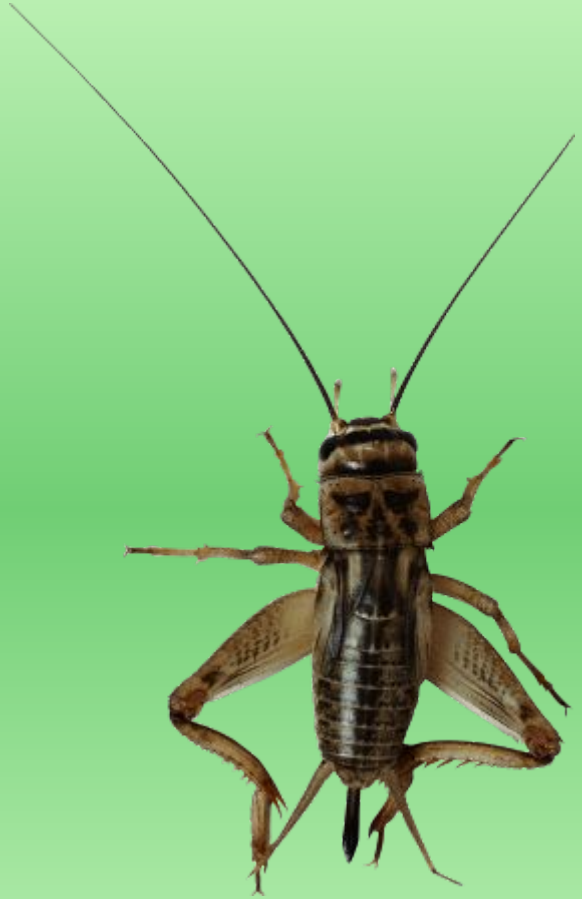

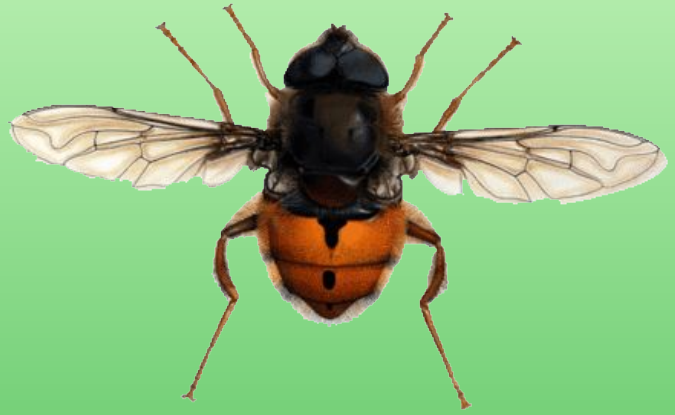

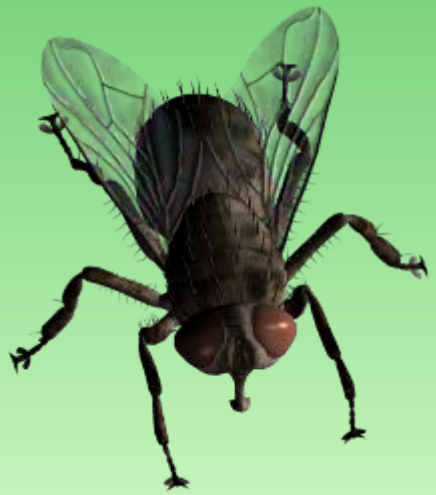

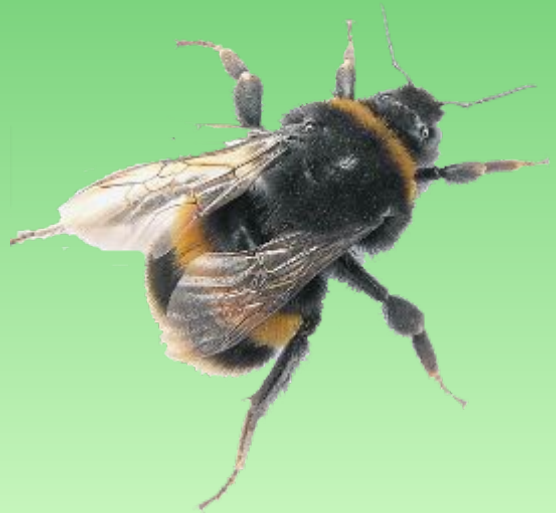

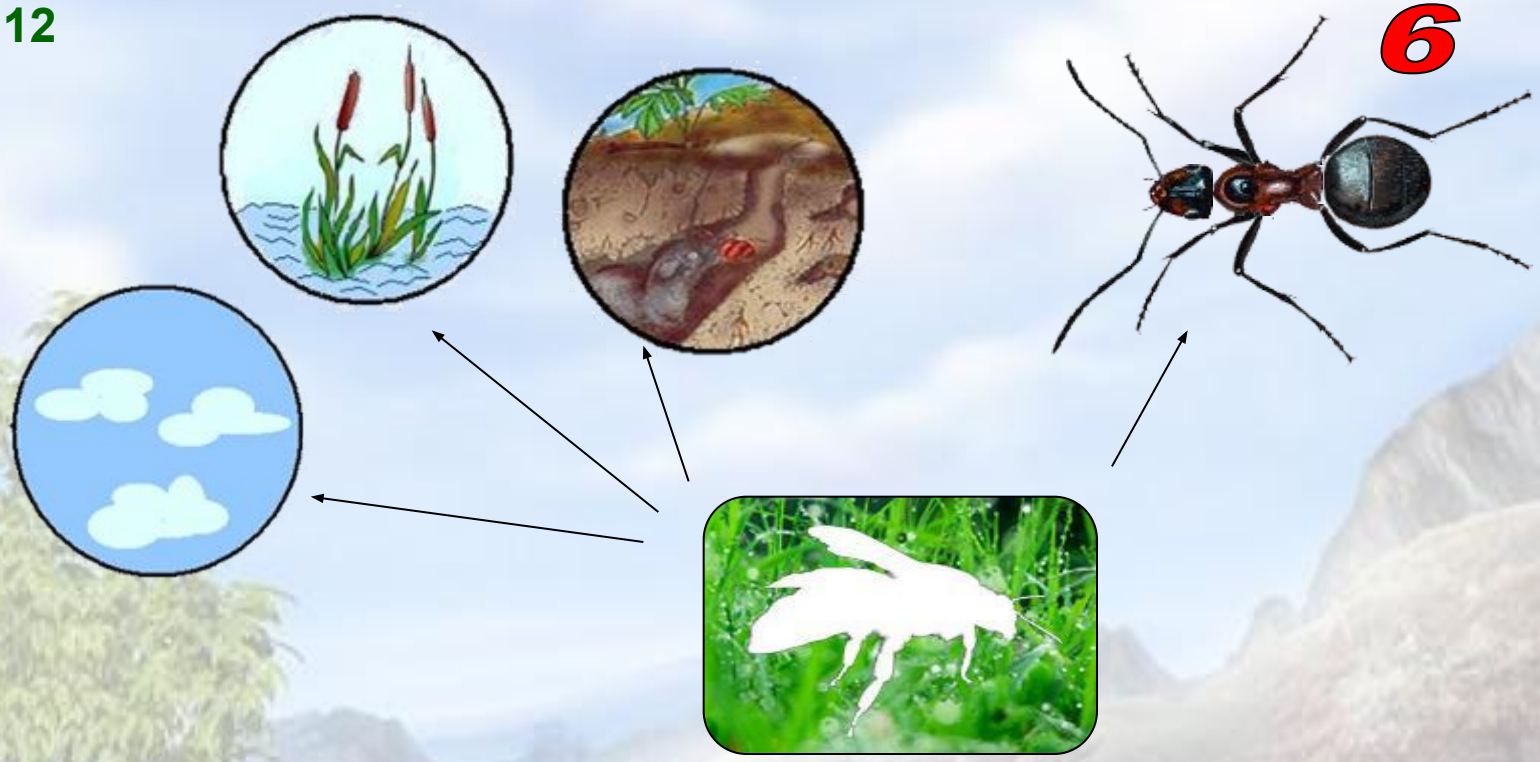
6

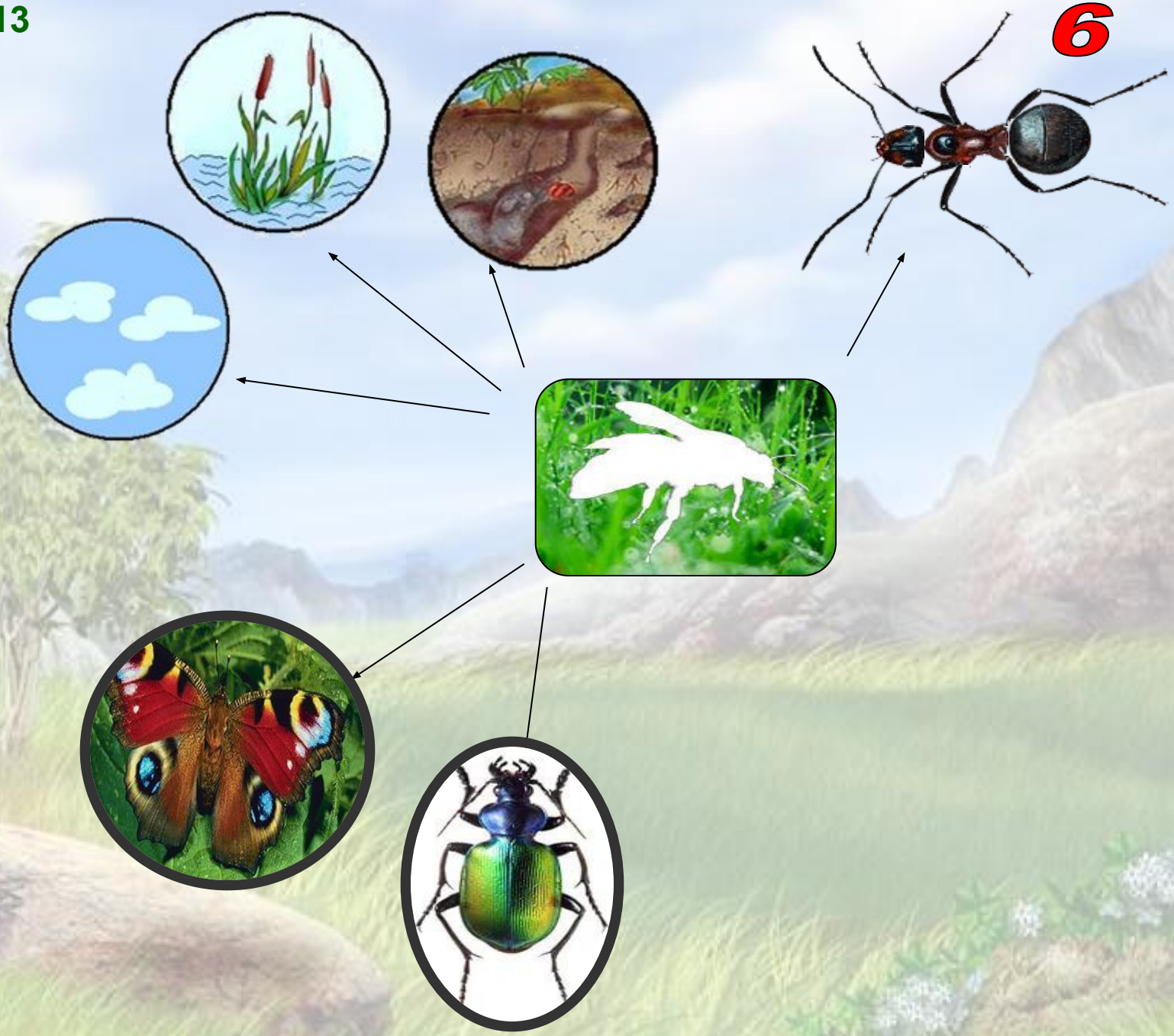
6

6

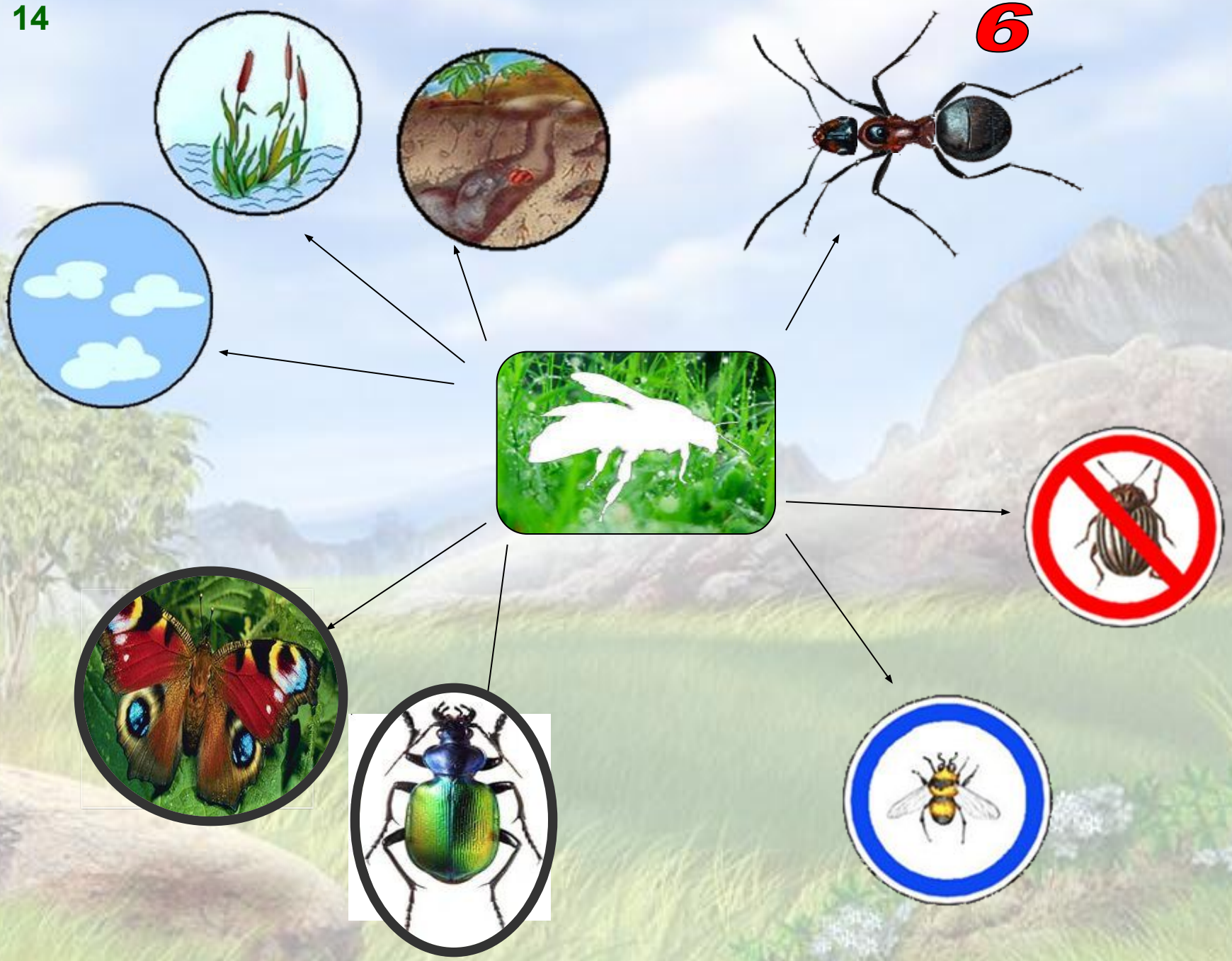

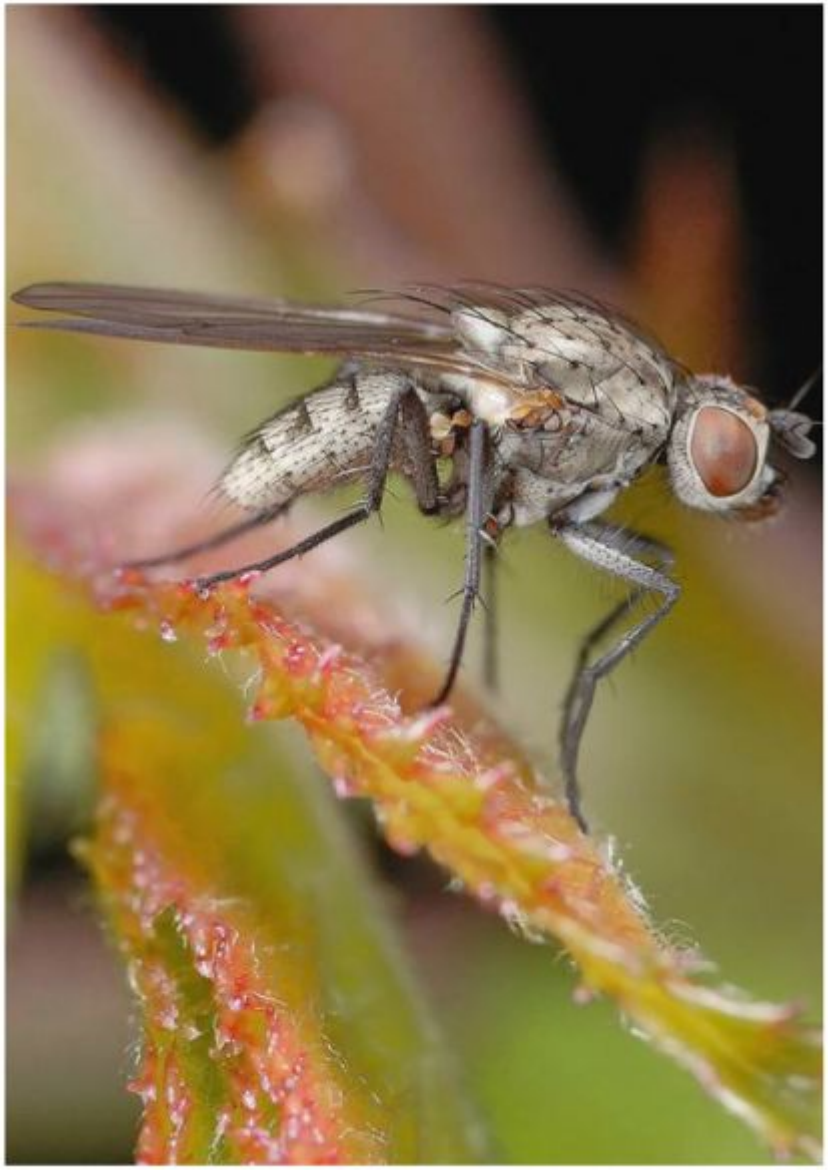

Жук-геркулес

1. +
2. +
3. +
4. +
5. +
6. -
7. -

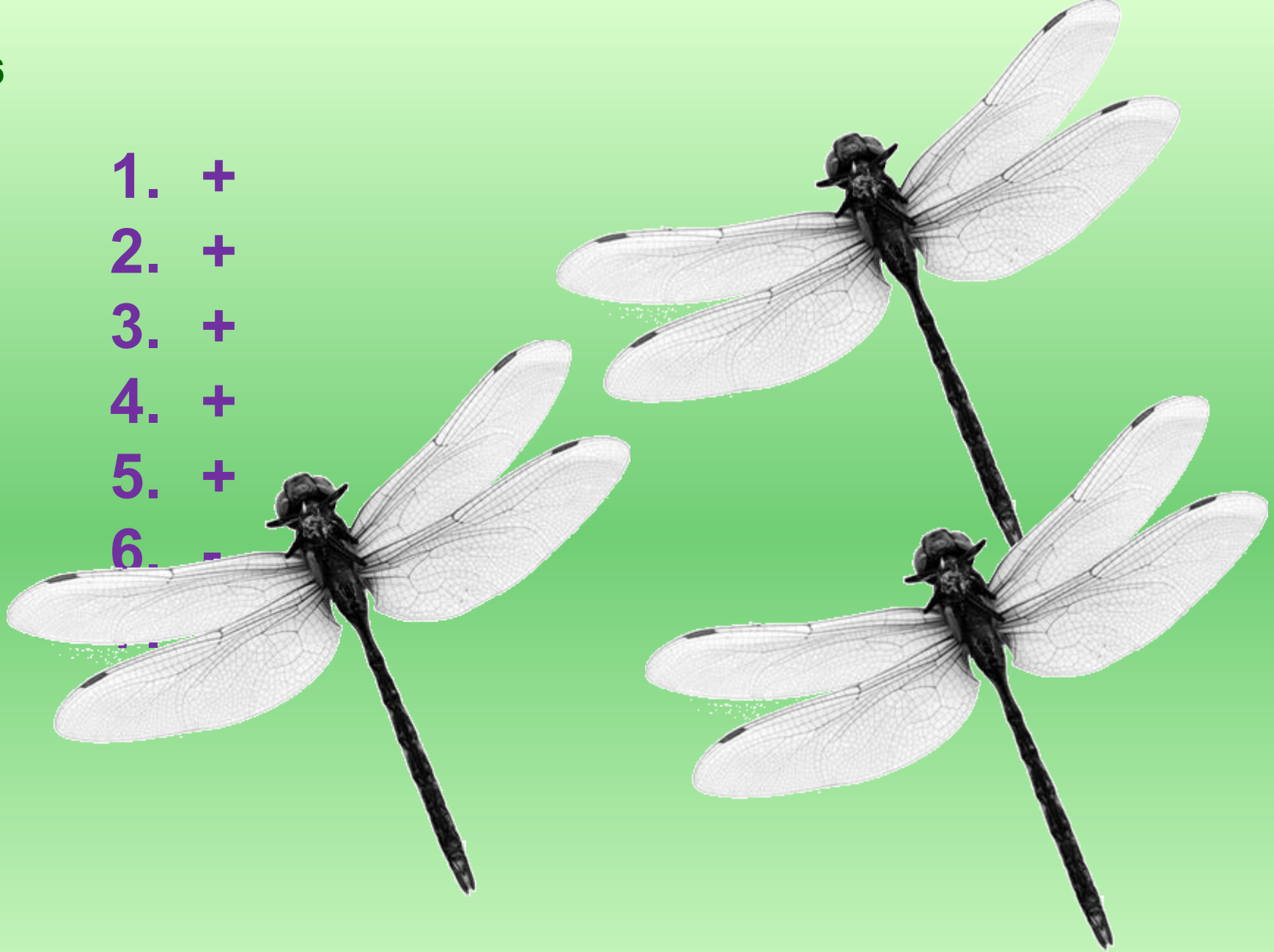

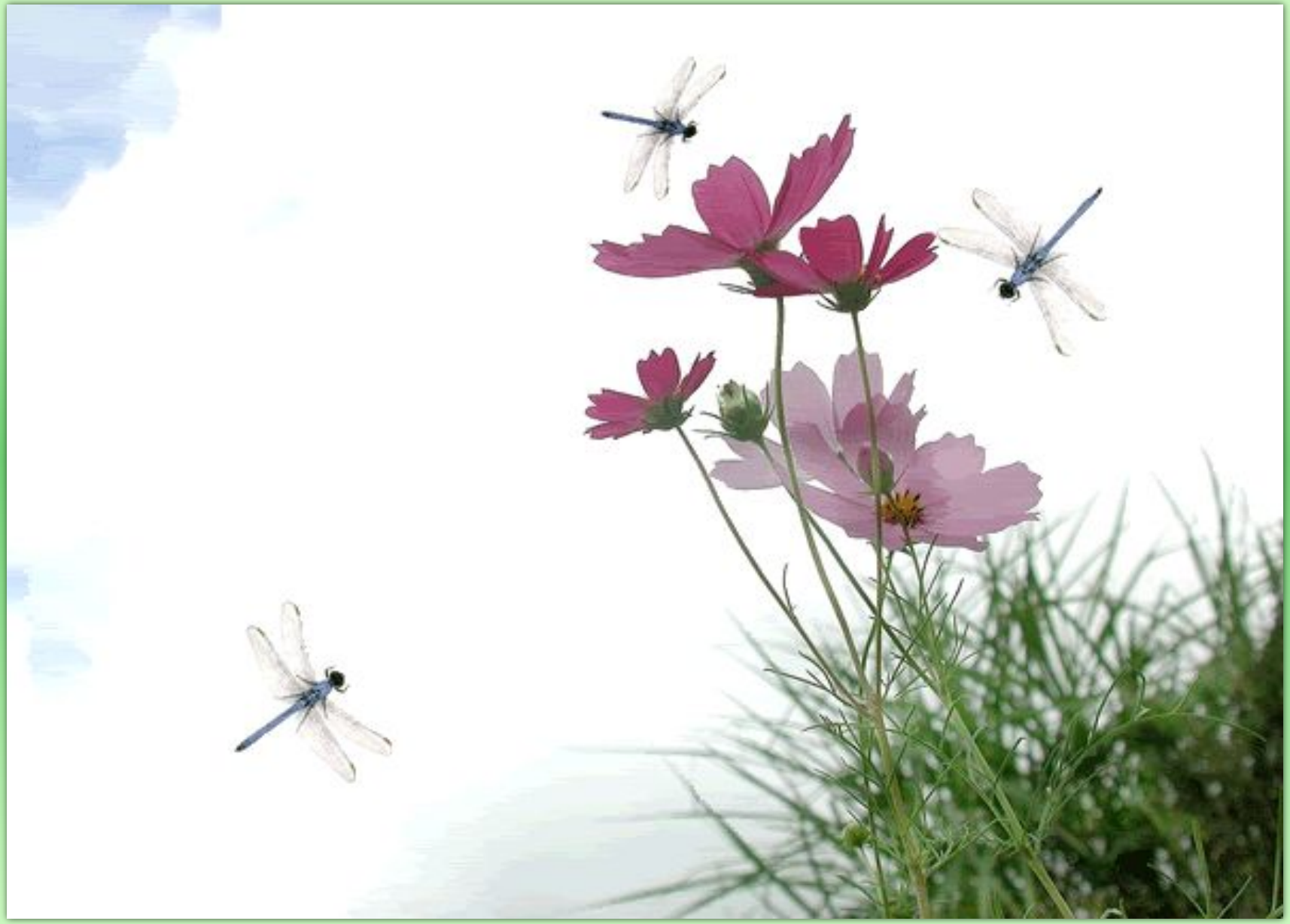

13

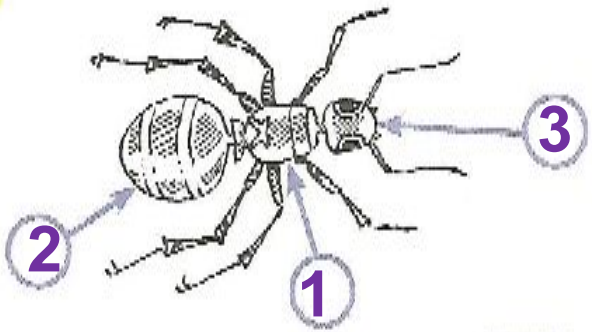

Укажи цифрами части тела муравья и признаки насекомых.

1. Грудь
2. Брюшко
3. Голова

Число ног – 6.

Число частей тела – 3.

У всех ли насекомых есть чувствительные усики? У многих.

Читайте и узнавайте много нового о насекомых

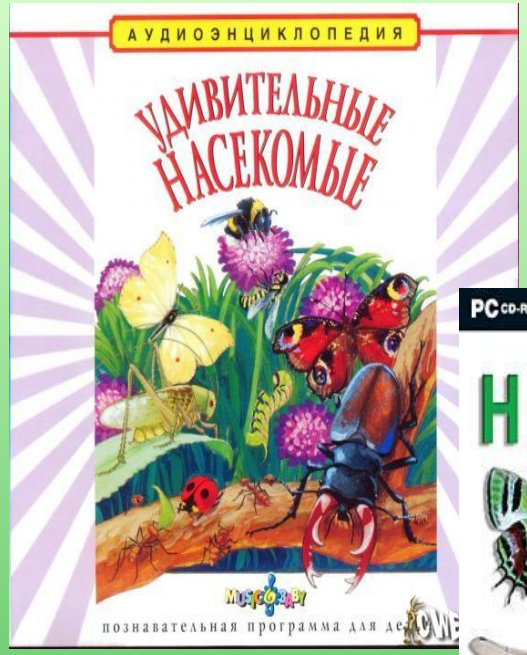

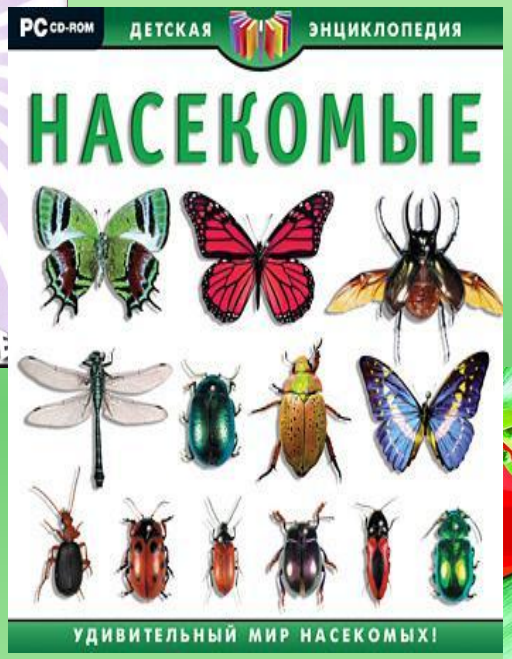

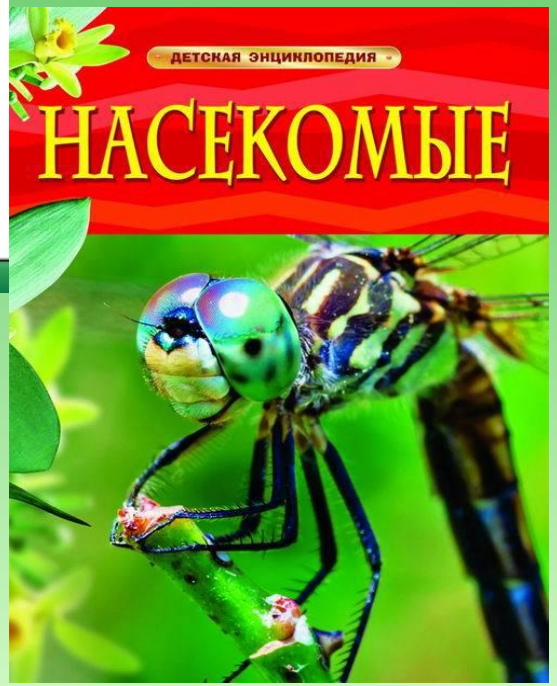

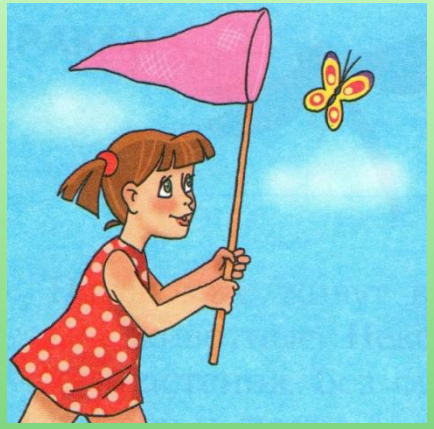

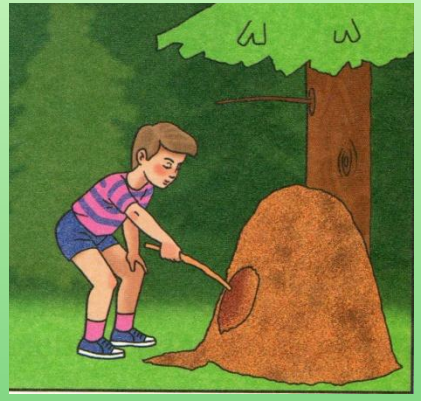

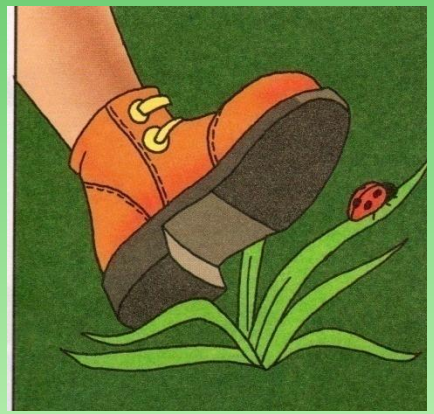

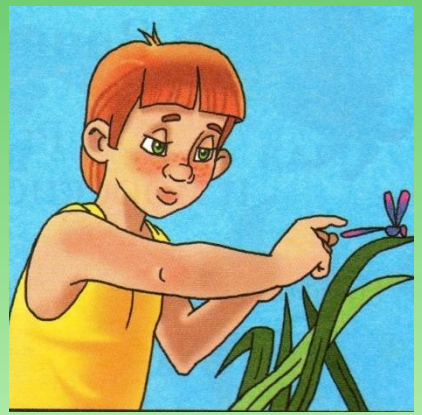

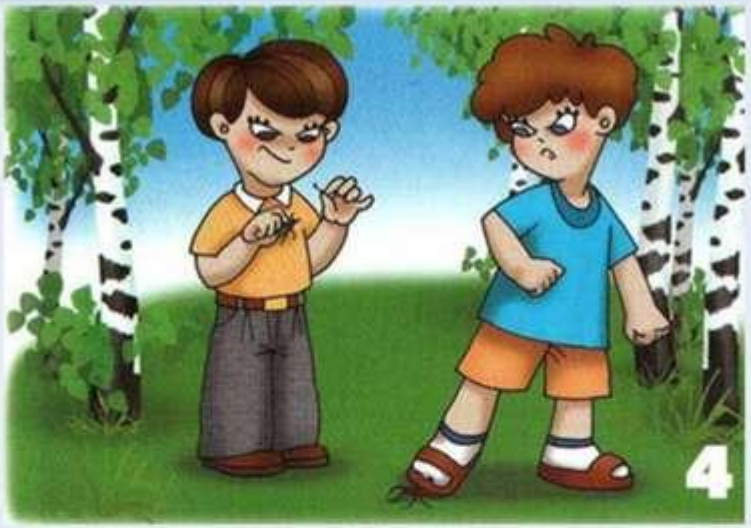

Не обижай лесных насекомых

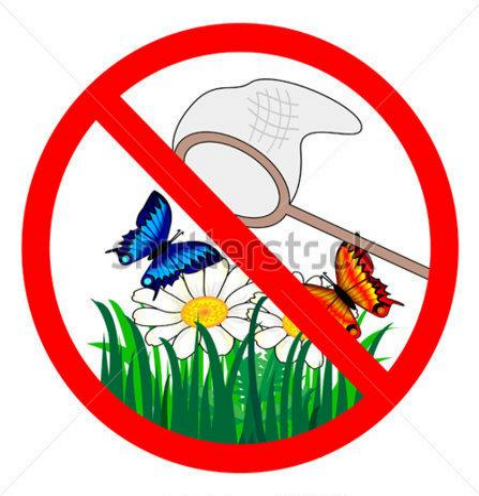

В лесу летают мотыльки,
Ползут козявки и жуки...
Природа мать им жизнь дала.
У них у всех свои дела.

Ты их увидишь на пути –
Не обижай, а отойди !
Без насекомых лес, друг мой
И одинокий, и пустой...

Как питаются насекомые ?

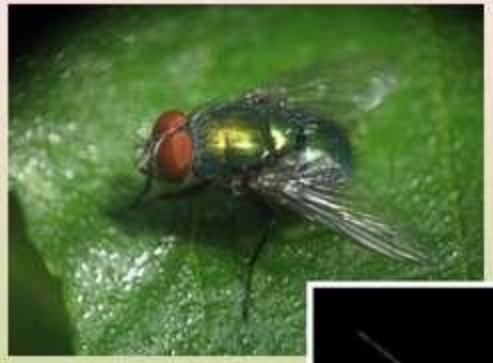

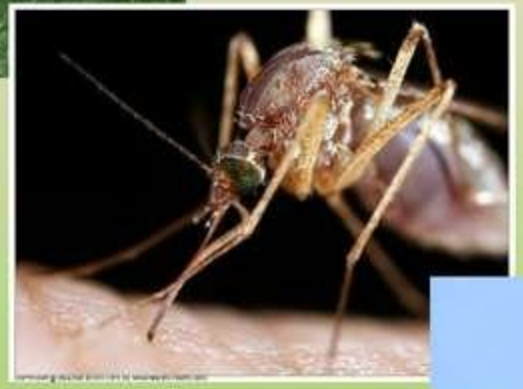

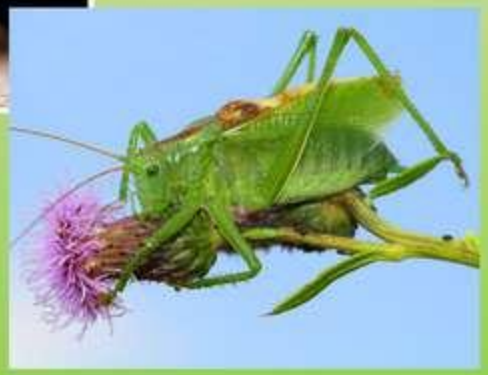

Для чего насекомым ноги ?

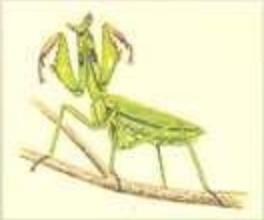

1

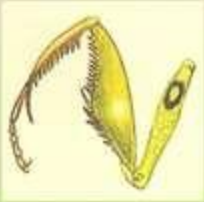

2

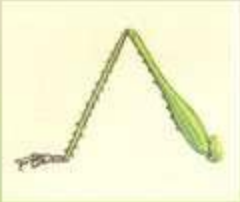

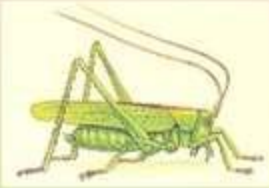

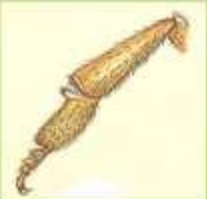

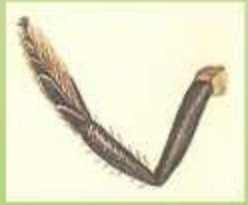

3

4

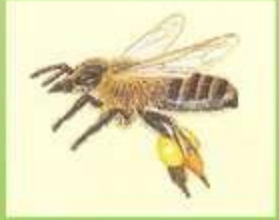

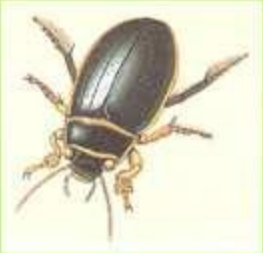

Усики насекомых

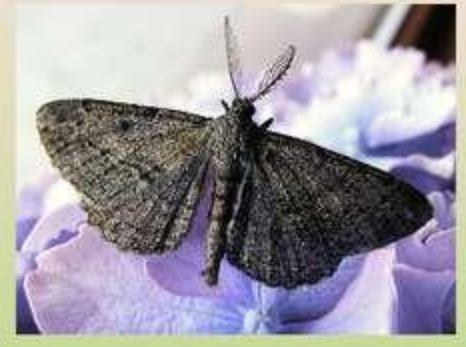

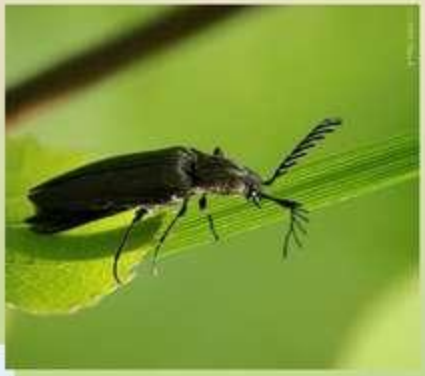

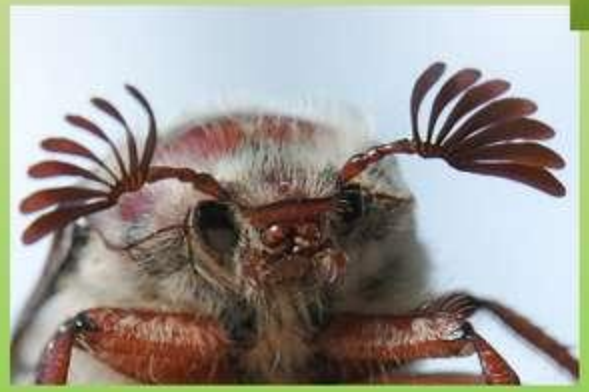

Спасибо за урок!