Число 6.
Цифра 6.

УСТНЫЙ СЧЁТ

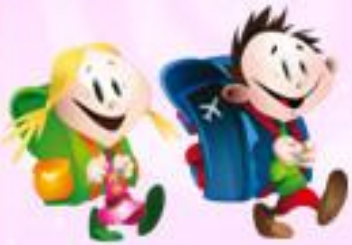

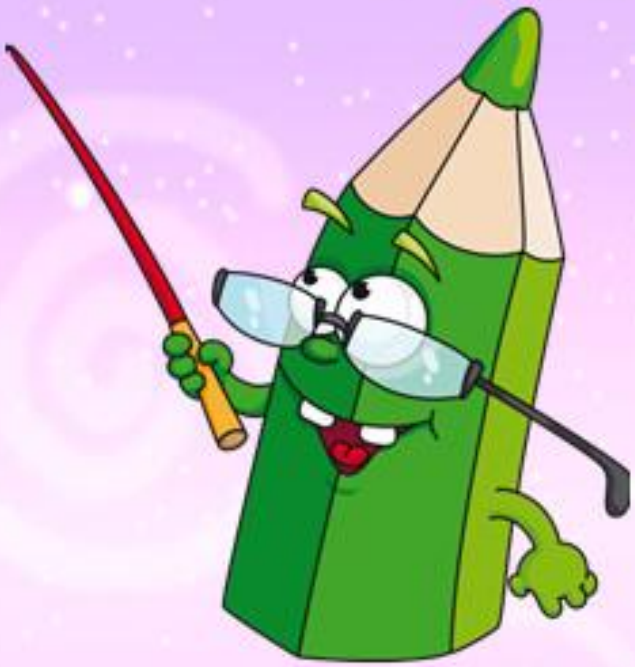

Назови предшествующее число.

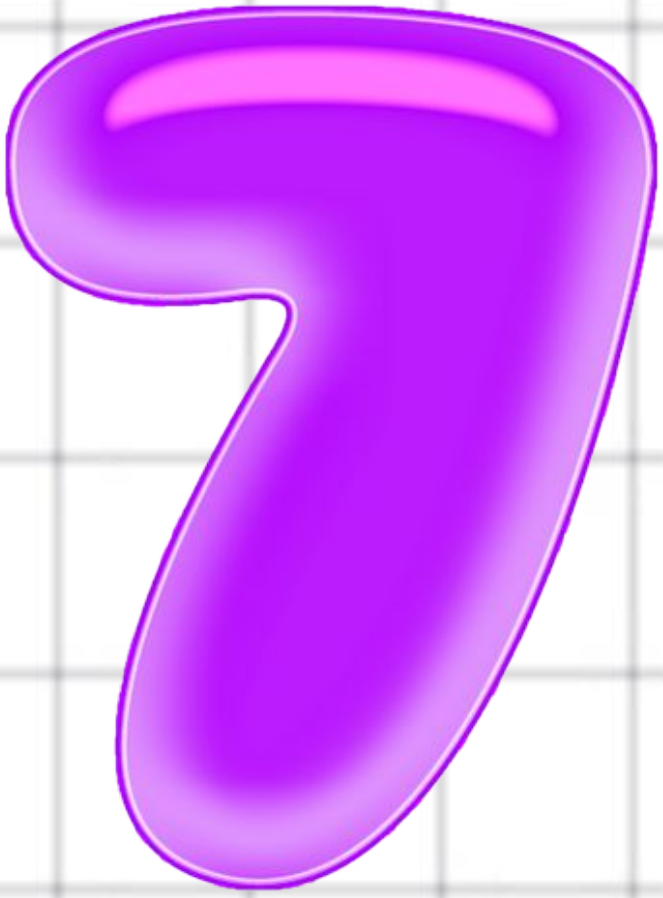

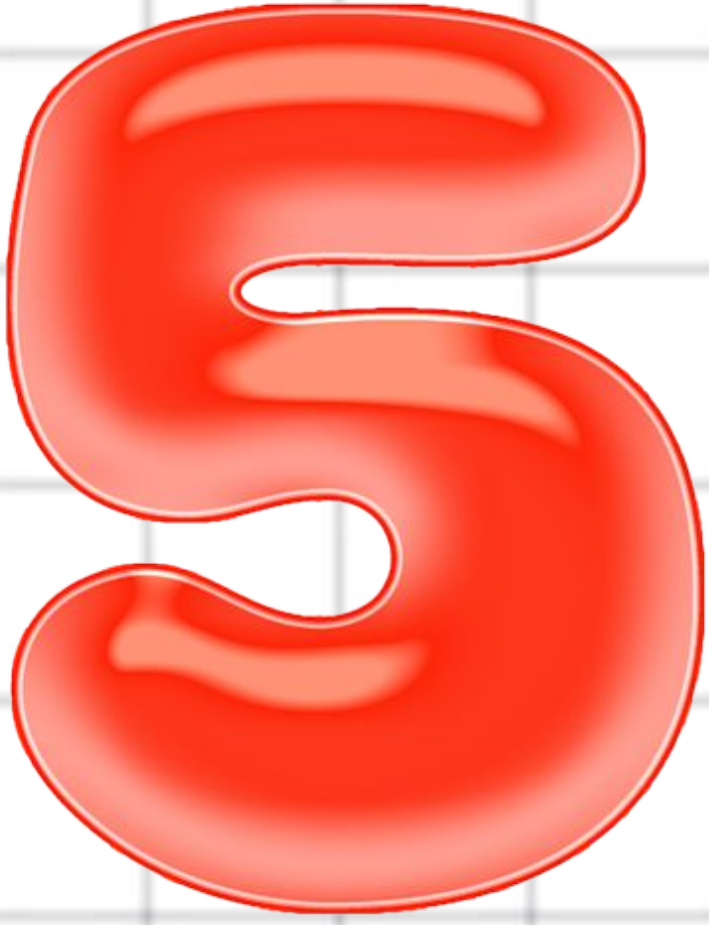

Назови число последующее.

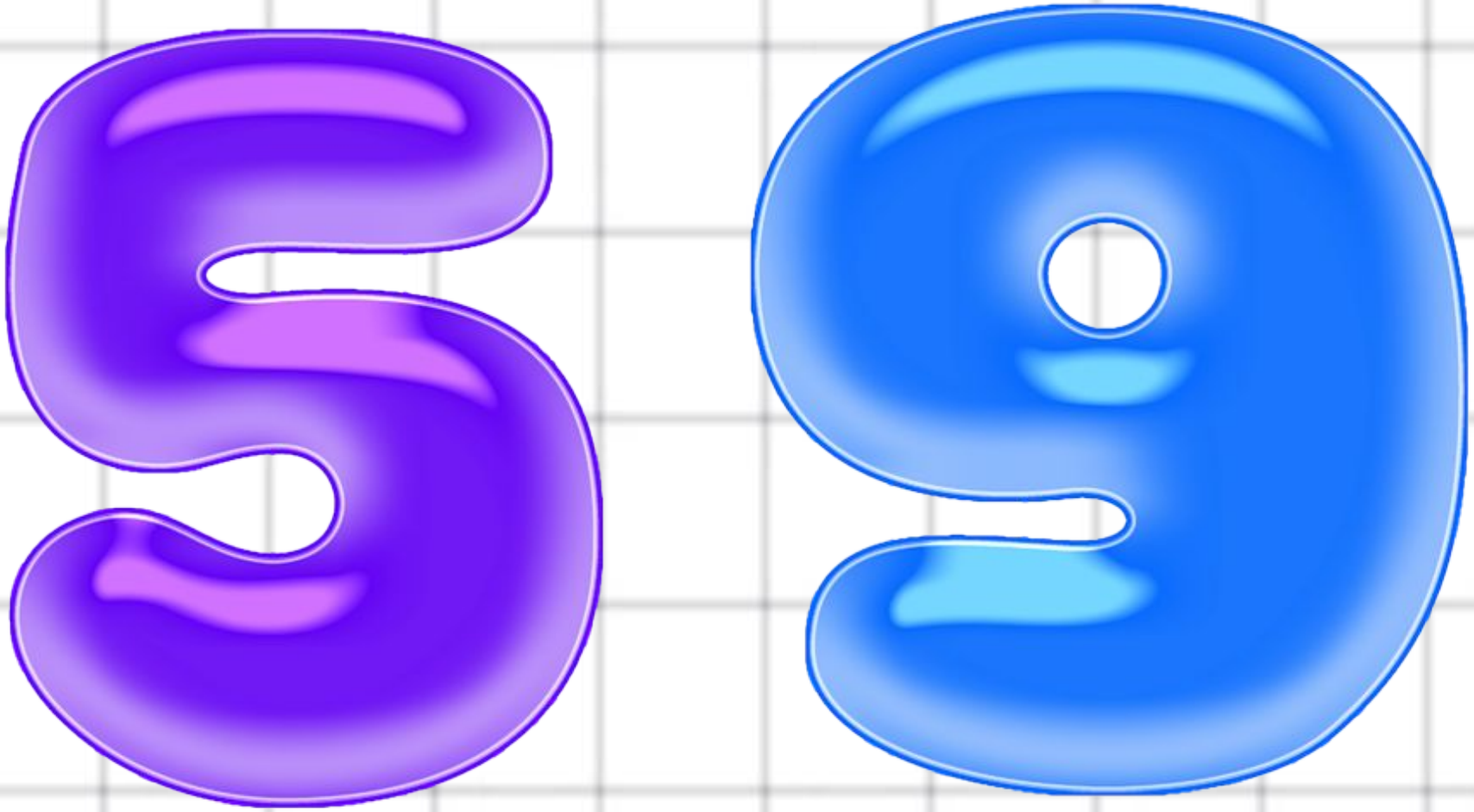

Прочитай примеры разными способами.
Сосчитай примеры.

7 + 2 = 4 + 3 =

9 - 1 = 6 - 2 =

Сосчитай стороны и вершины многоугольника.

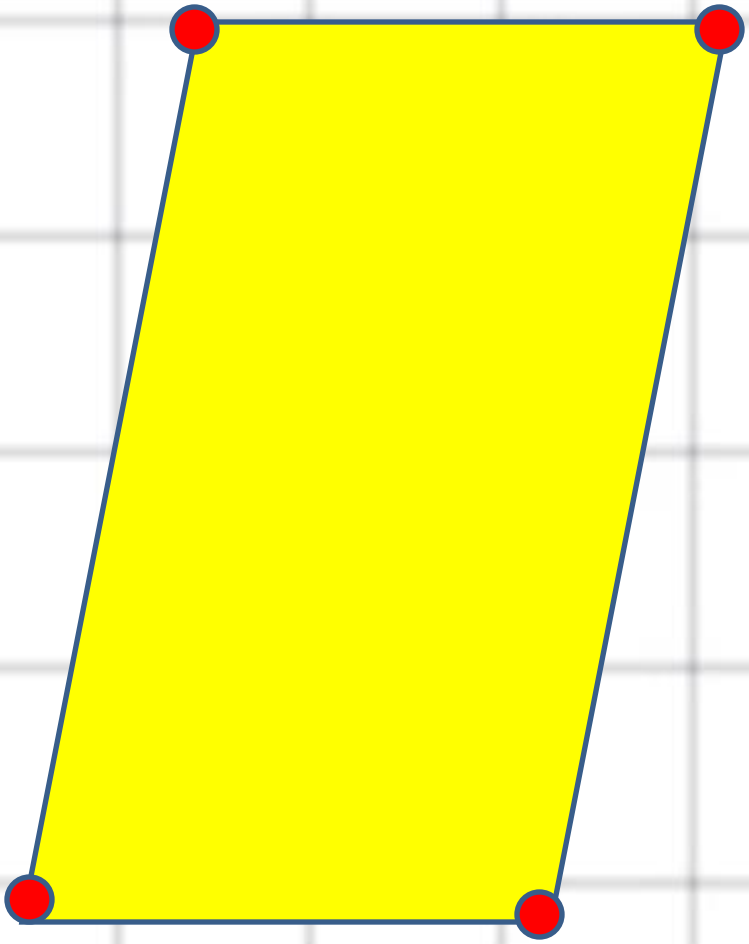

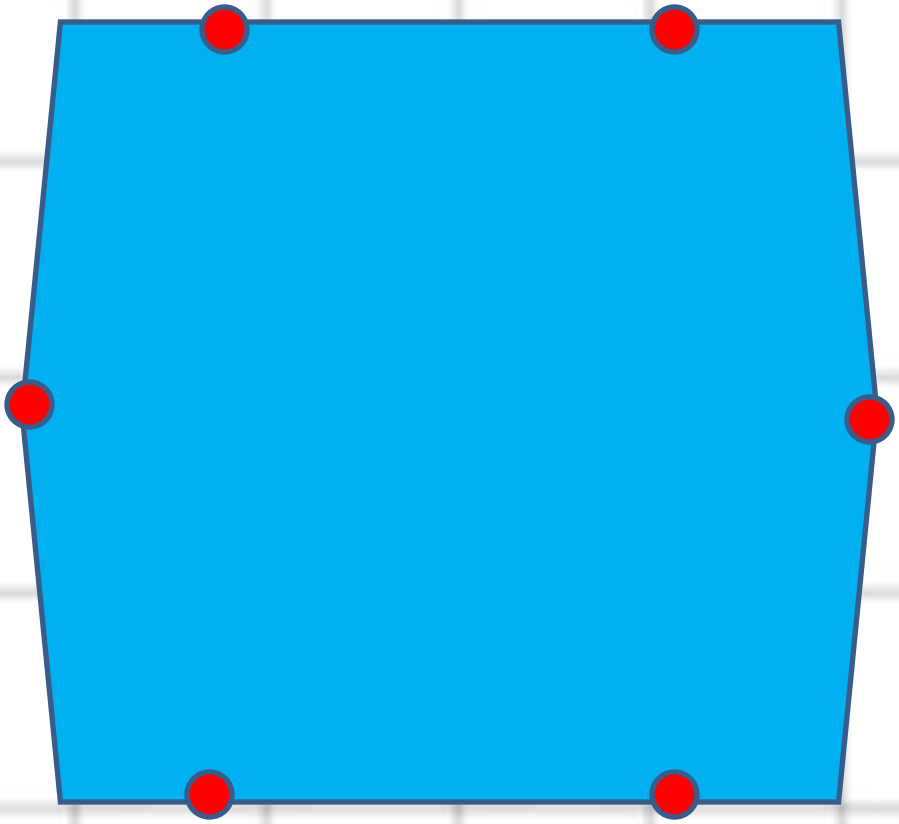

Шесть веселых медвежат
За малиной в лес спешат
Но один из них устал,
А теперь ответ найди:
Сколько мишек впереди?

5

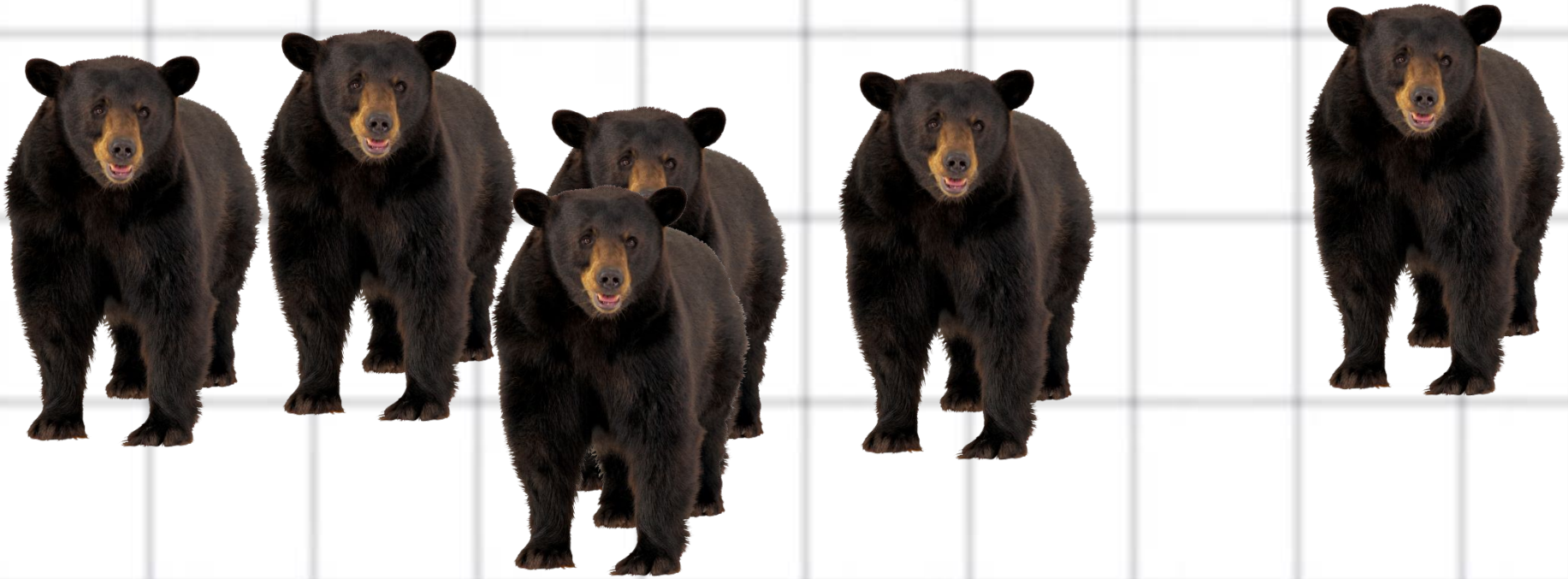

Семь весёлых поросят
У корытца в ряд стоят.
Два ушли в кровать ложиться,
Сколько свинок у корытца?

5

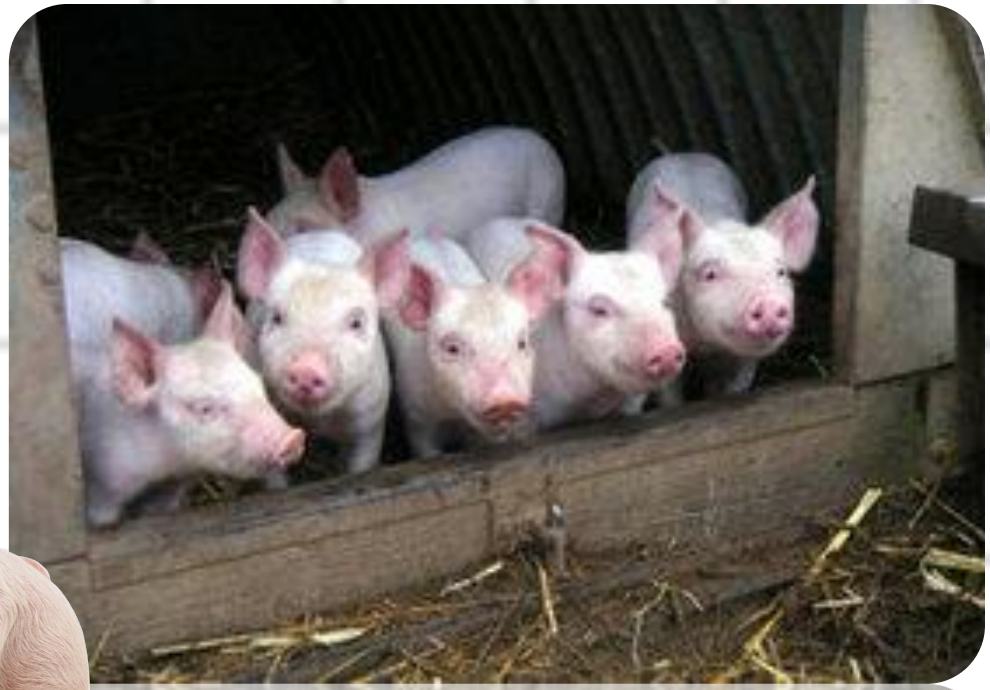

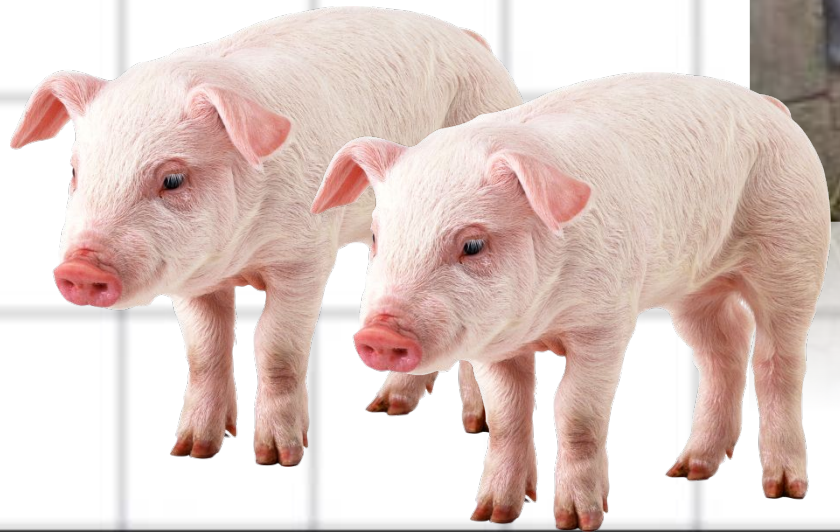

Мишка едет не в первом и не в последнем вагоне.
Цыпленок не в среднем и не в последнем вагоне.
В каких вагонах едут мишка и цыпленок?

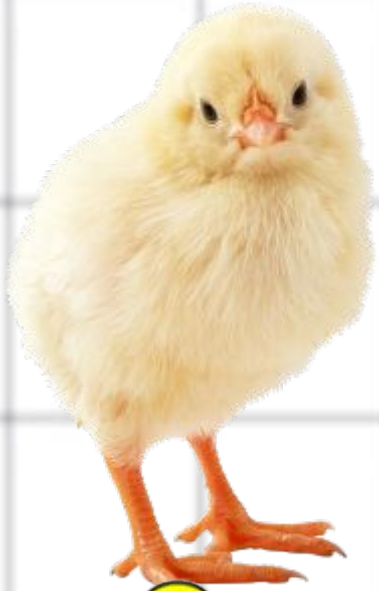

1

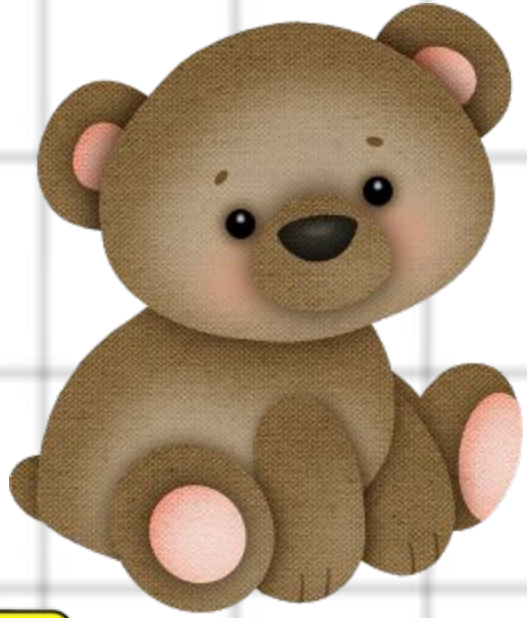

2

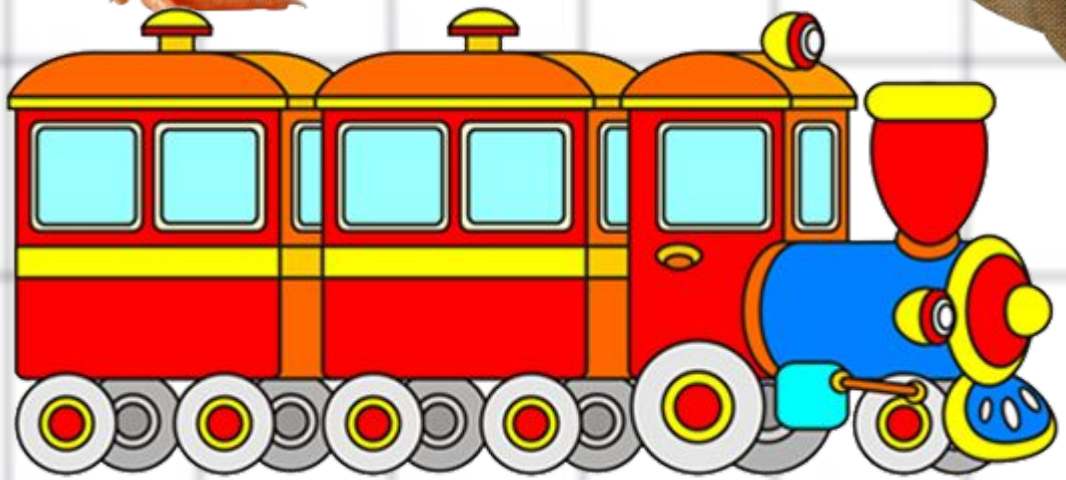

НОВЫЙ МАТЕРИАЛ

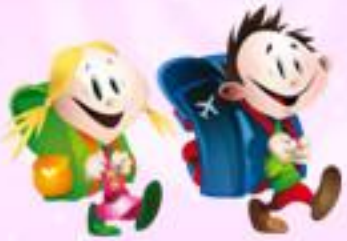

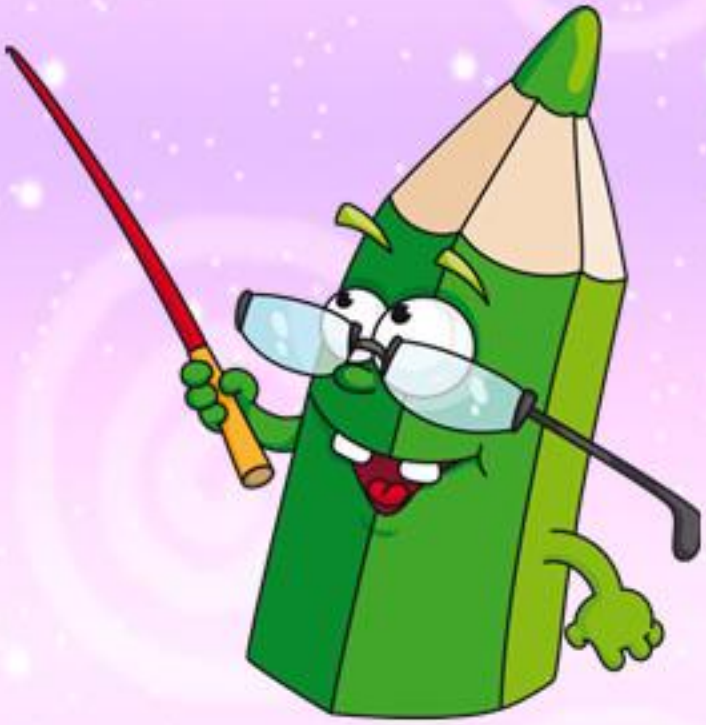

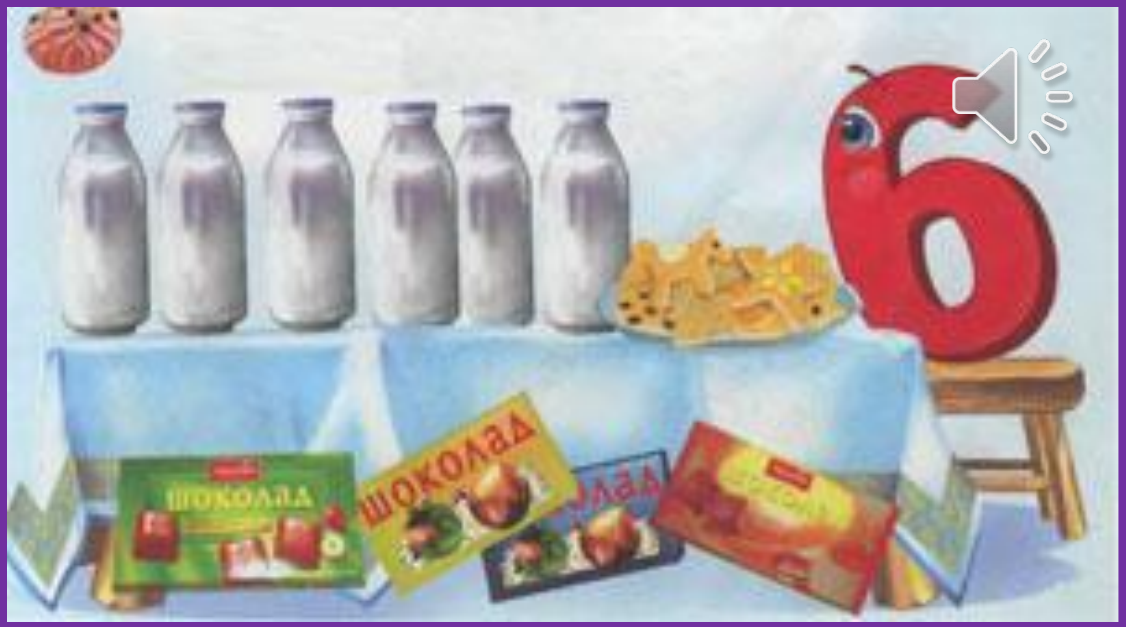

6

6

1	5
2	4
3	3
4	2
5	1

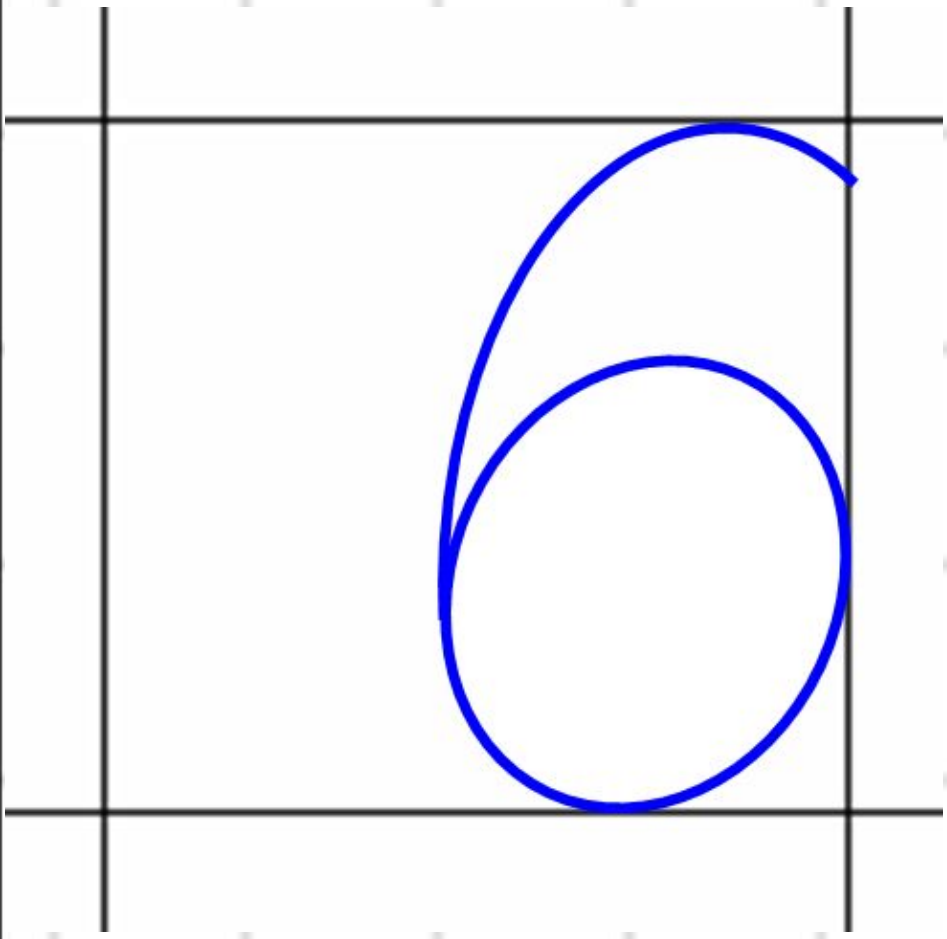

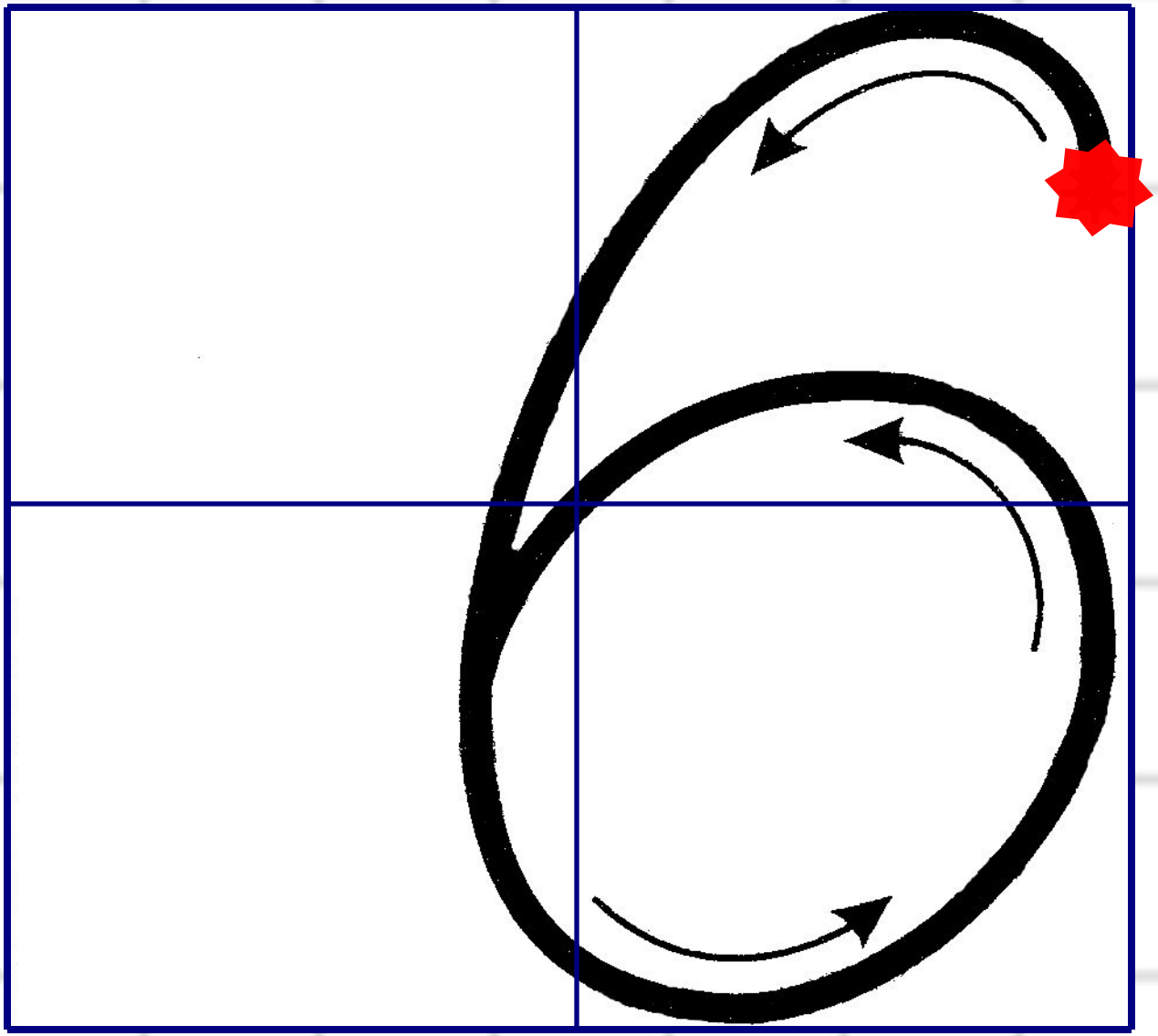

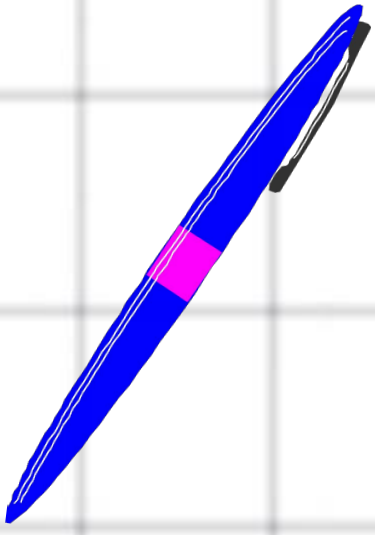

Нет углов у цифры шесть,
Лишь дуга с кружочком есть.
Ты с дуги писать начни,
И кружочком оберни.

Цифру шесть писать легко:
Ни штришков, ни уголков!
За рукой своей следи,
Плавно линию веди!

РАБОТА ПО УЧЕБНИКУ

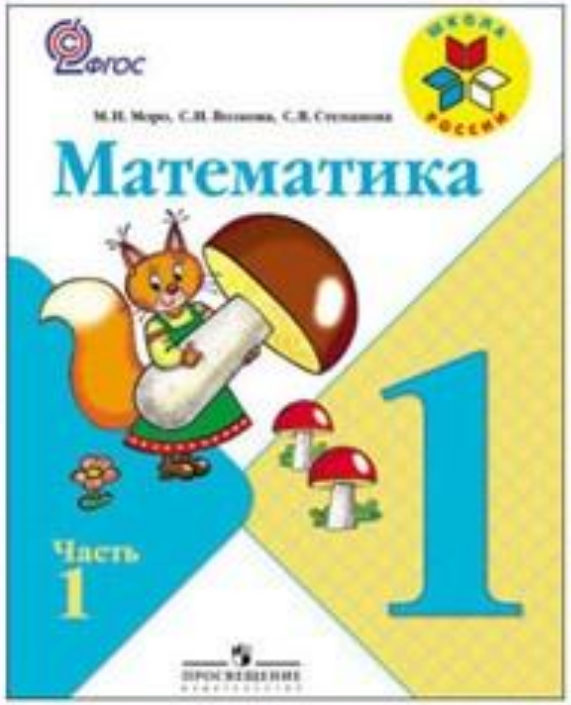

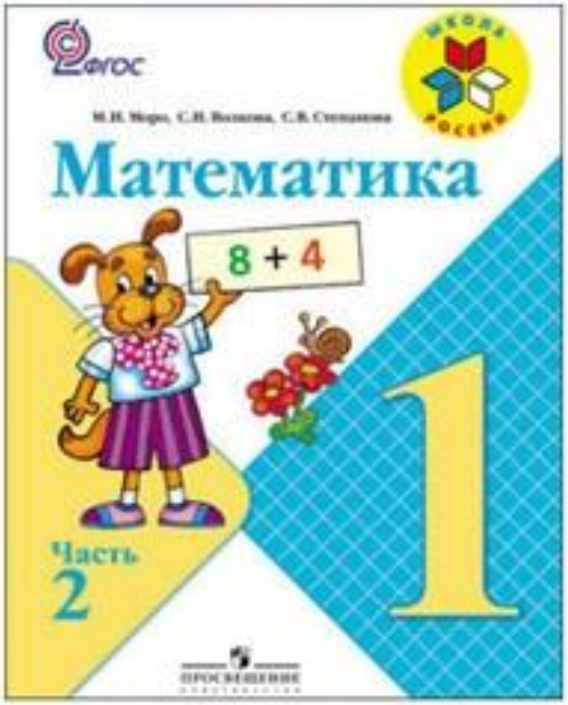

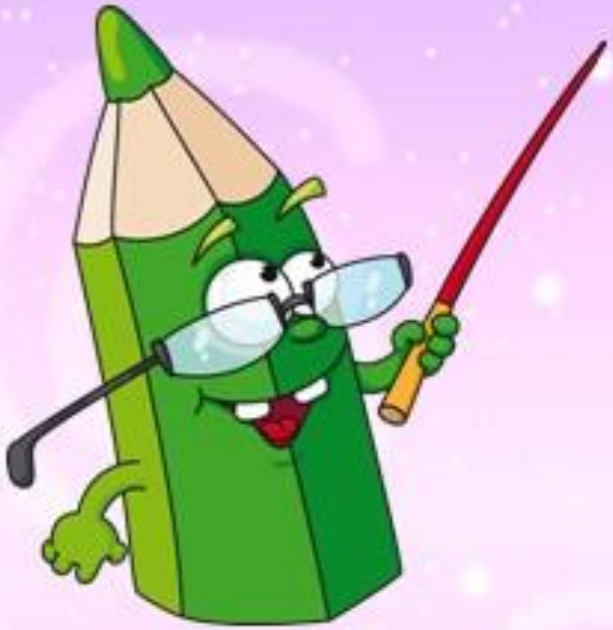

Стр. 52 - 53

Как можно получить число 6 и 7

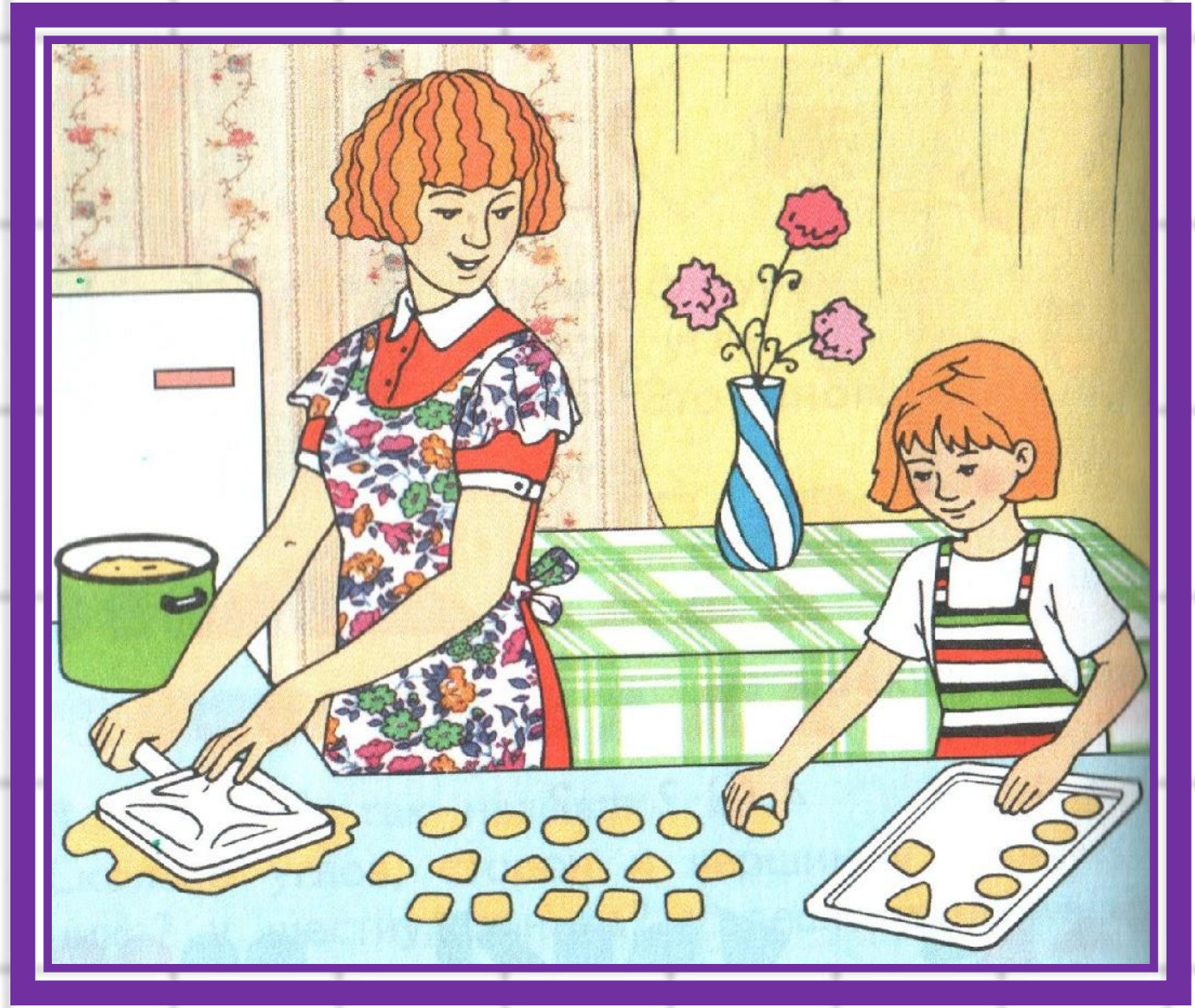

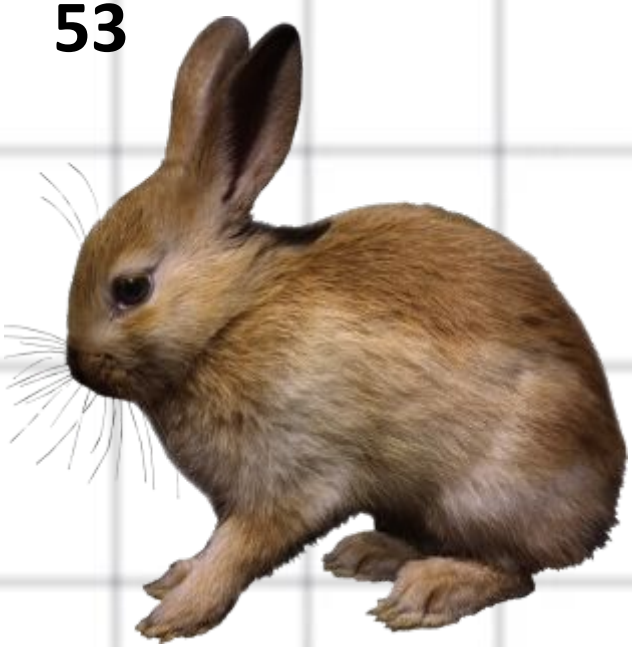

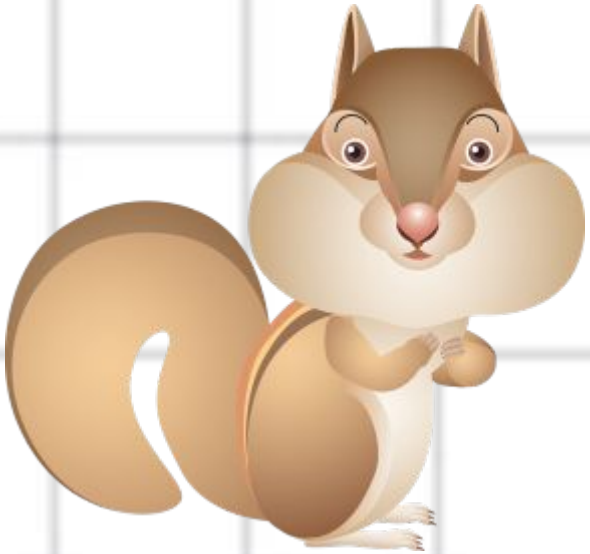

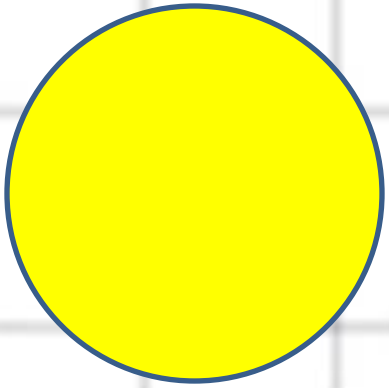

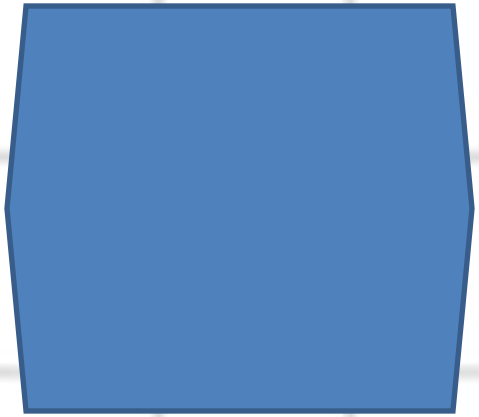

5 + 1 = 6

6 + 1 = 7

6 – 1 = 5

7 – 1 = 6

Стр.
53

РАБОТА В ТЕТРАДИ

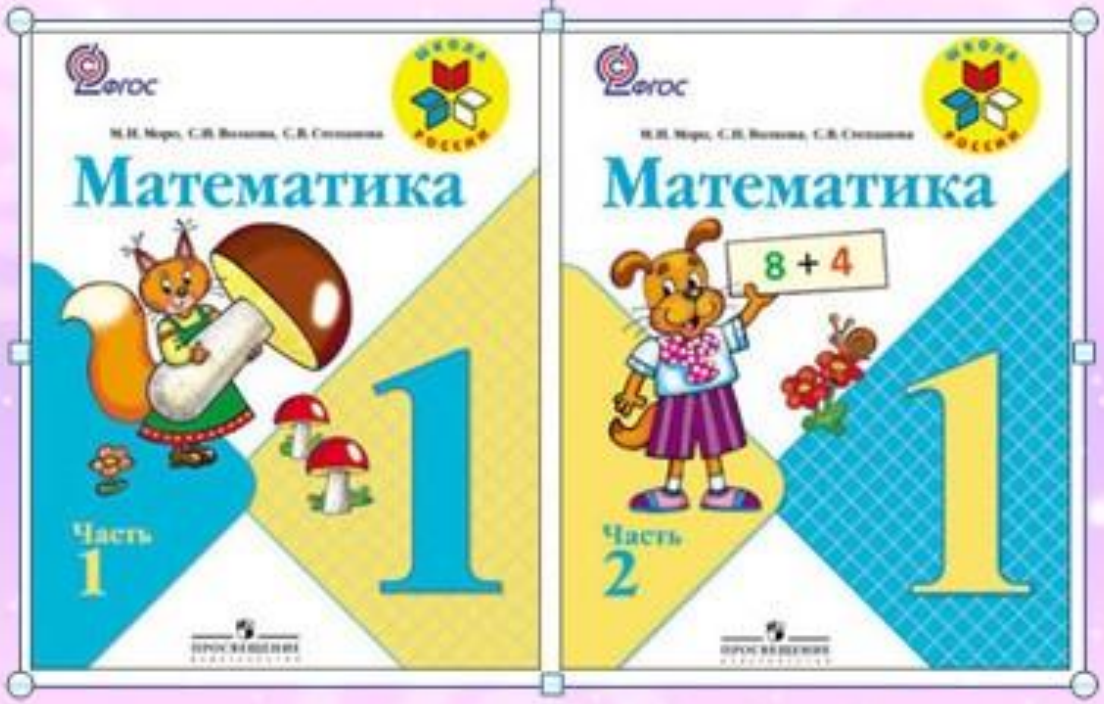

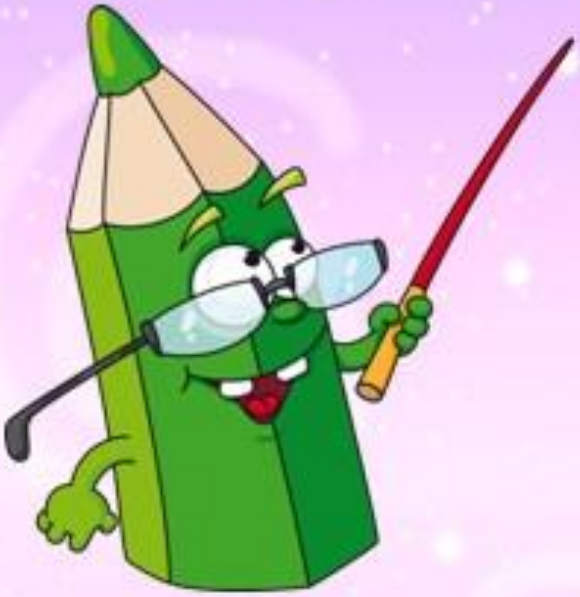

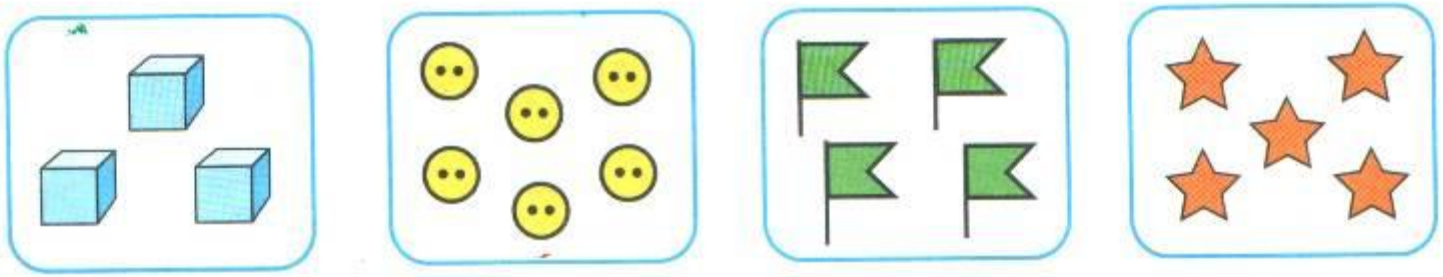

Стр. 21

1 2 3 4 5 6 7

1 2 3 4 5 6

2 2 3

1 3 1 4

6 666 666 666

КОНЕЦ

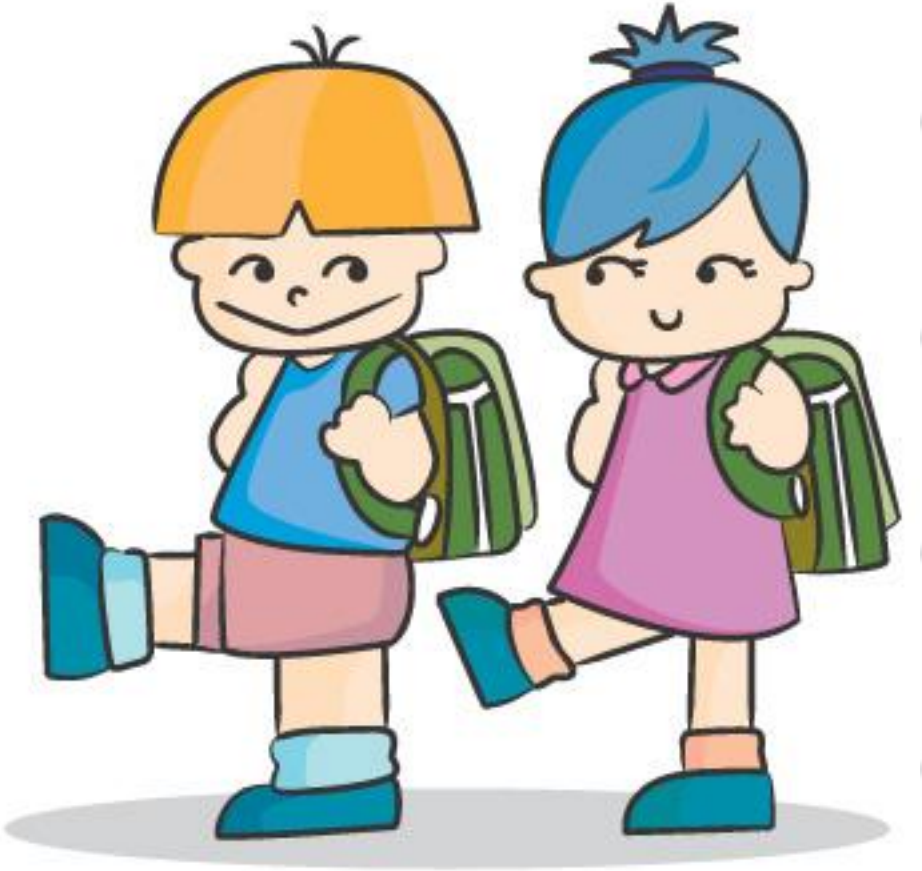