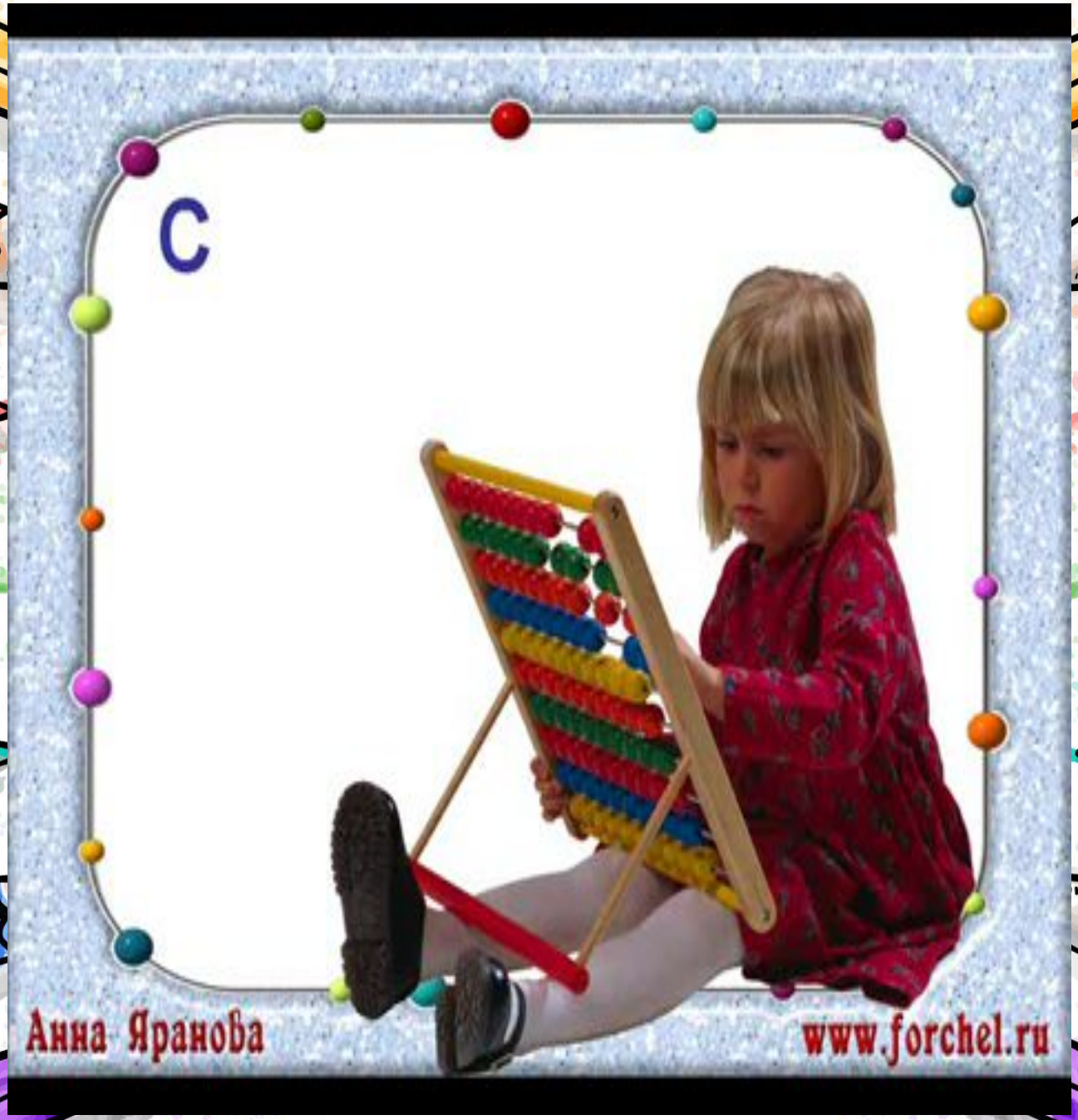
С
Анна Яранова
www.forchel.ru

7

1 2 3

= ≠

3 − ☐ = 1 1 + 1 + ☐ = 3

3 − ☐ = 2 2 + ☐ = 3

1 + ☐ = ☐ ☐ + ☐ = 3

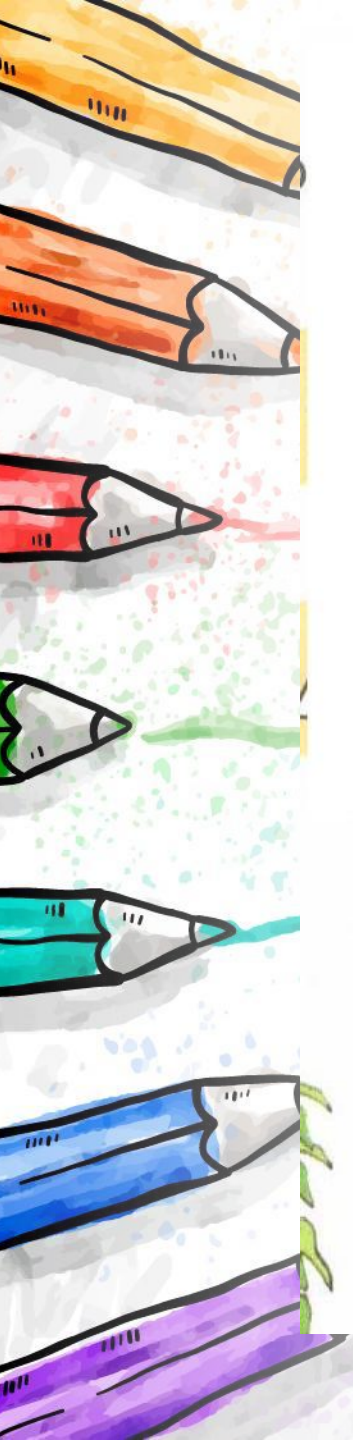

6

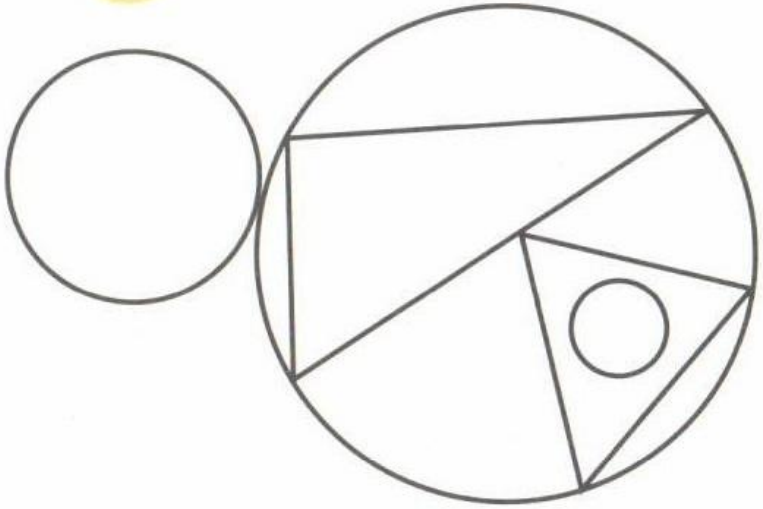

Сколько на рисунке треугольников? ☐

Сколько кругов внутри треугольников? ☐

Сосчитай, сколько всего кругов? ☐

Сколько фигур внутри большого круга? ☐

Сколько фигур снаружи большого круга? ☐

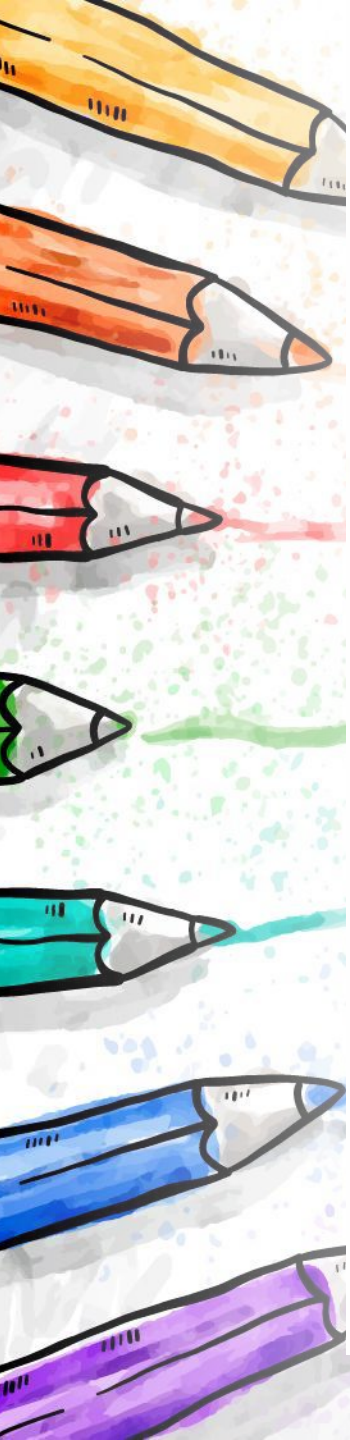

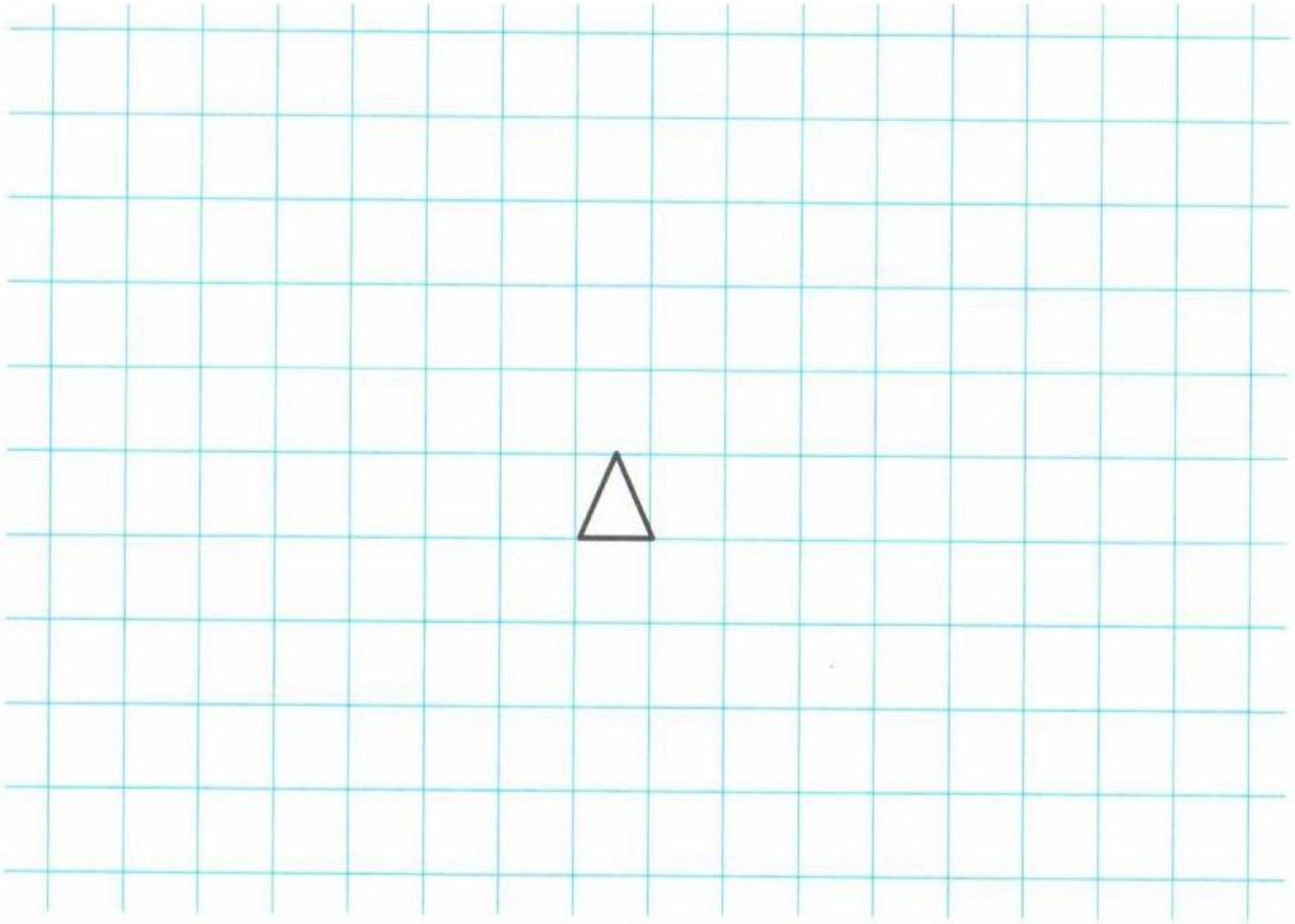

5 Рассмотри картинки, сравни их и запиши правильный ответ.

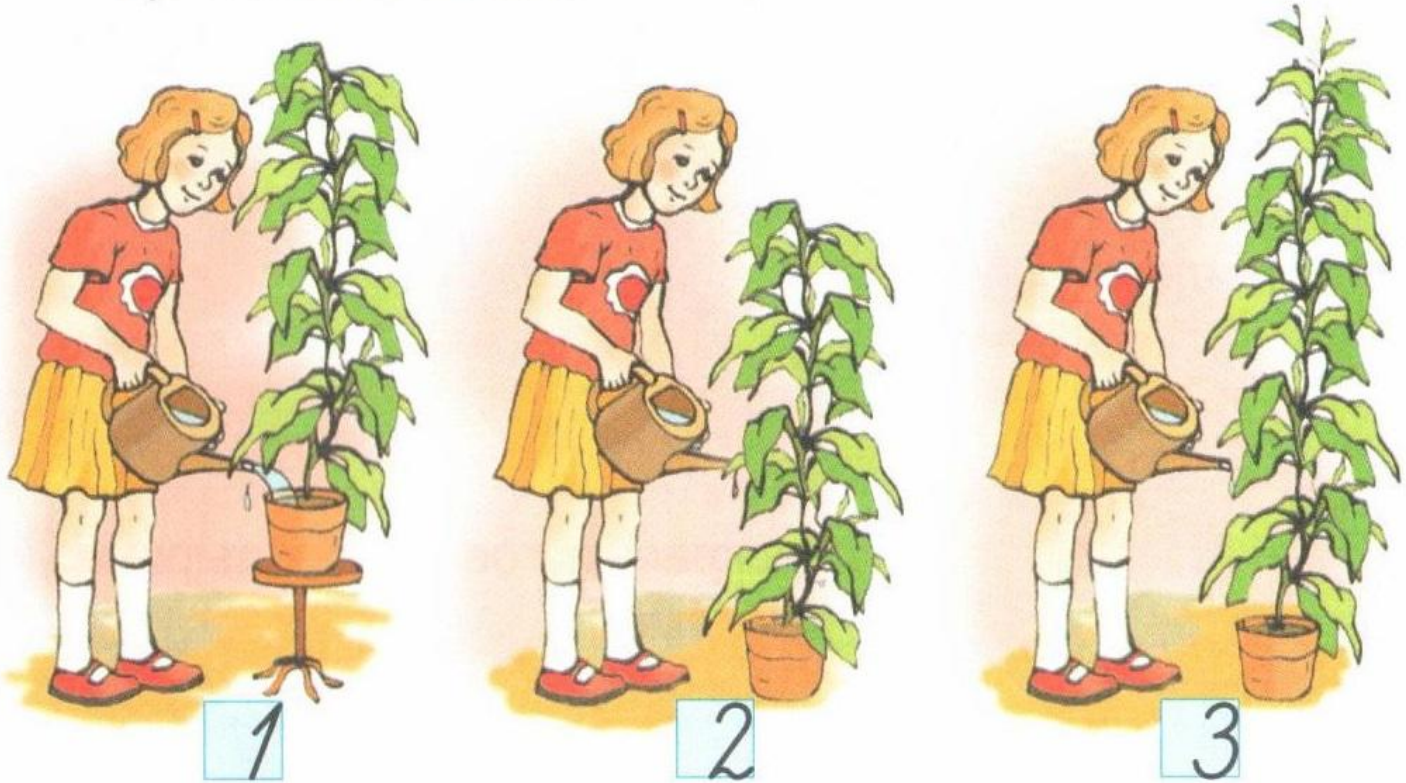

- [ ] Где рост человека ниже, чем высота цветка?
- [ ] Где высота цветка выше, чем рост человека?
- [ ] Где цветок расположен выше, чем человек?
- [ ] Где высота цветка ниже роста человека?