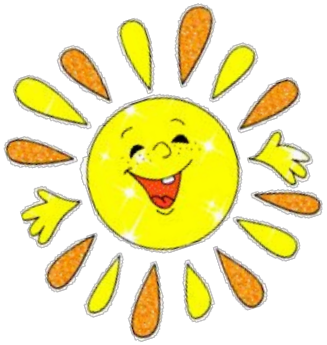

Математика

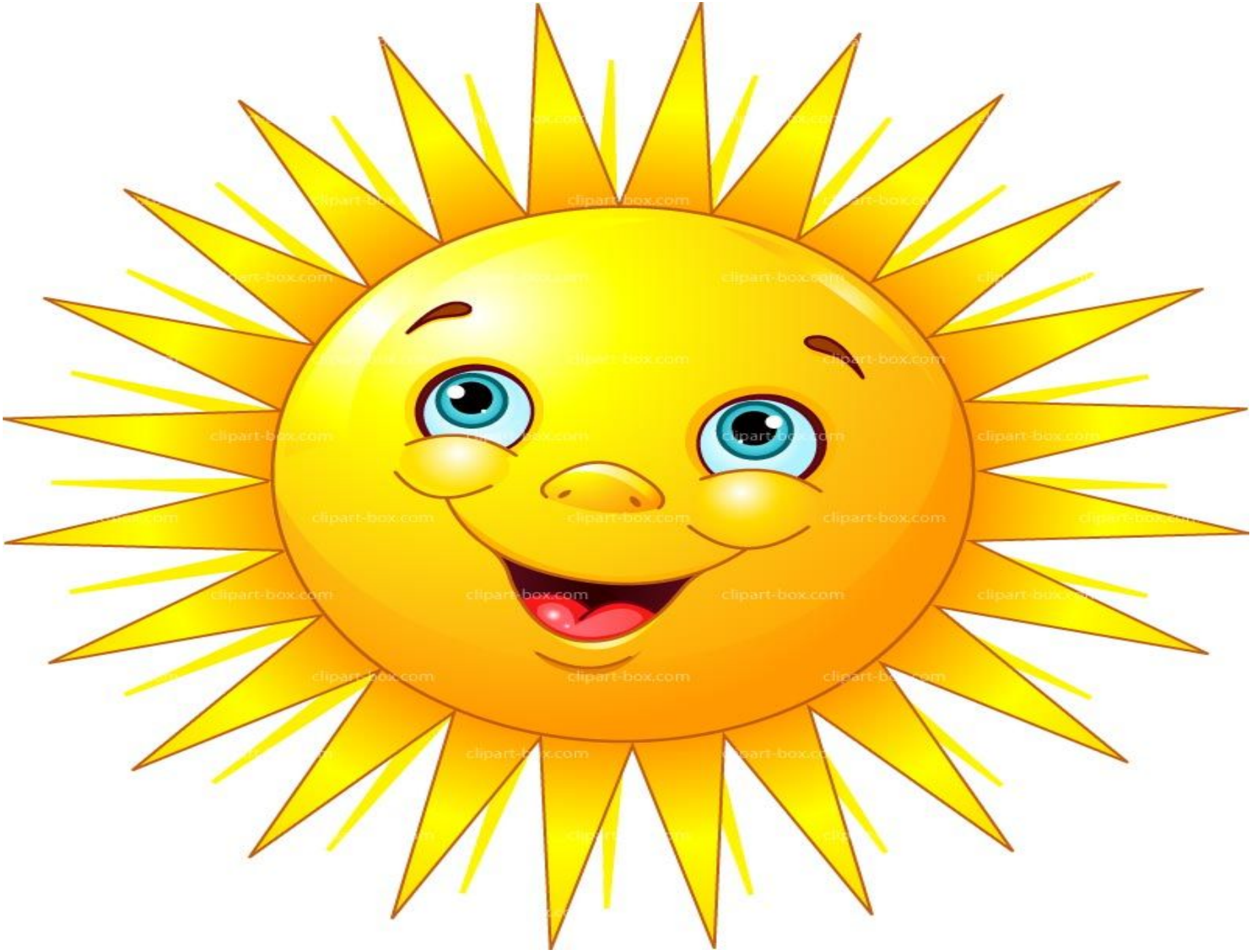
clipart-box.com

Реши задачу

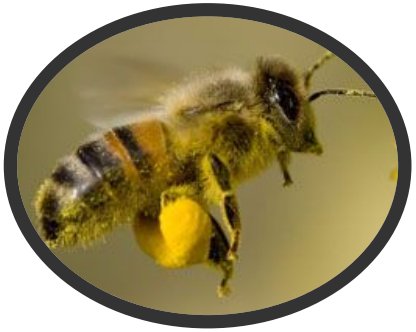

Муха летит выше,
чем оса, но ниже,
чем пчела.
Кто летит выше всех?

В гараже стояло 18 легковых машин, а грузовых – на 3 машины меньше. Сколько всего легковых и грузовых машин стояло в гараже?

Реши уравнение.

$4+x=64$

$$4+x=64$$

$$X=64-4$$

$$\underline{X=60}$$

$$4+60=64$$

$$64=64$$

Квадрат

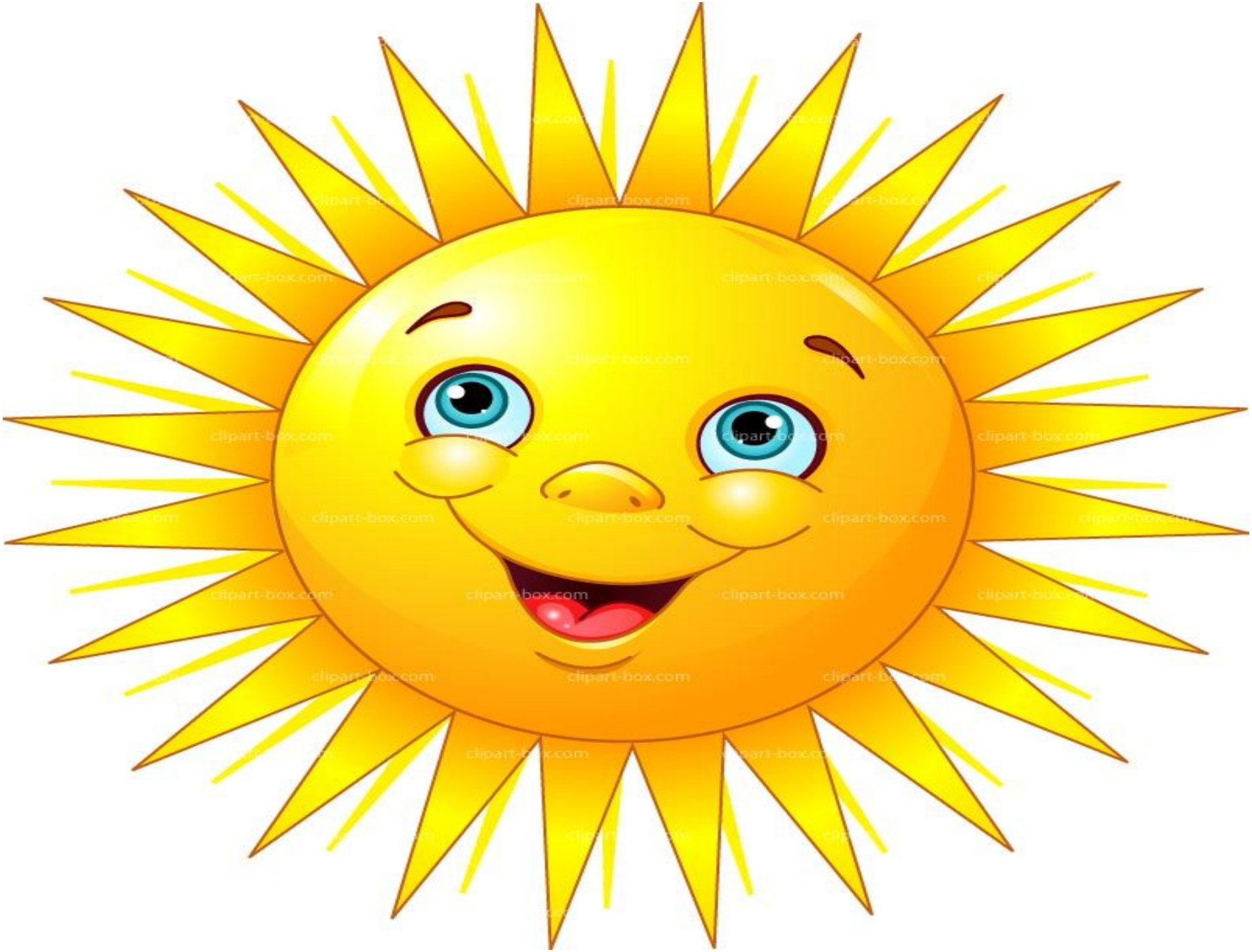

- 4 угла
- 4 стороны
- Углы прямые
- Все стороны равны

Прямоугольник

- 4 угла
- 4 стороны
- Углы прямые
- Противоположные стороны равны

clipart-box.com

ТАНГРАМ

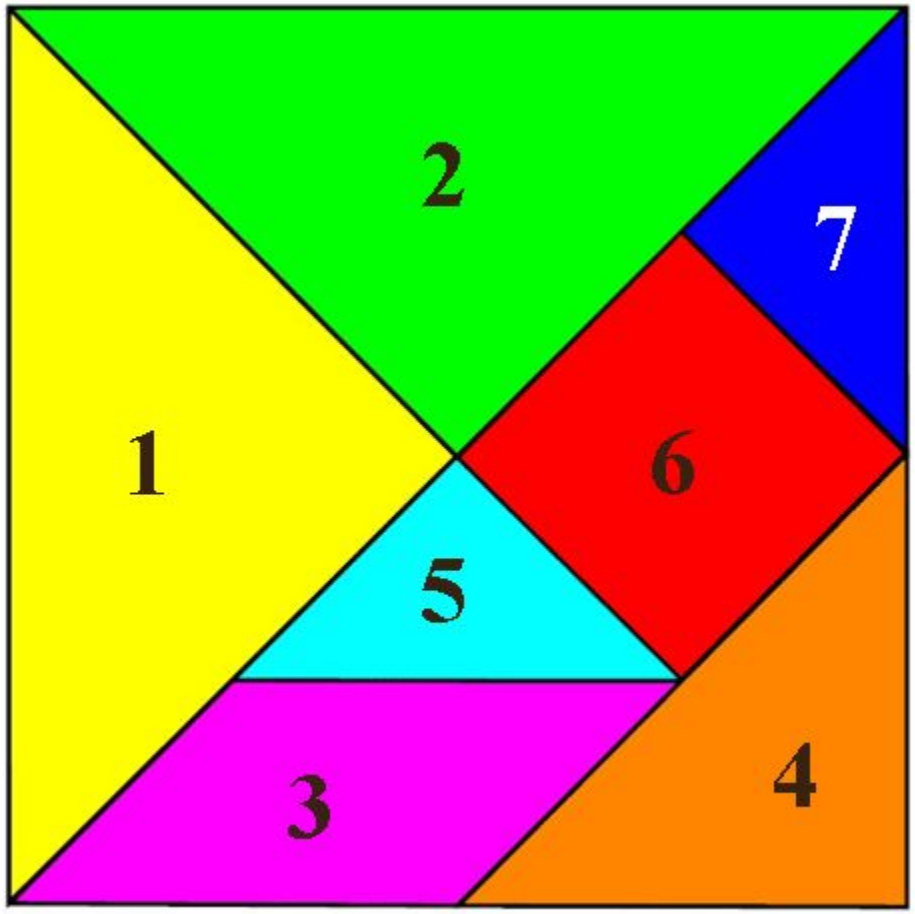

Танграм

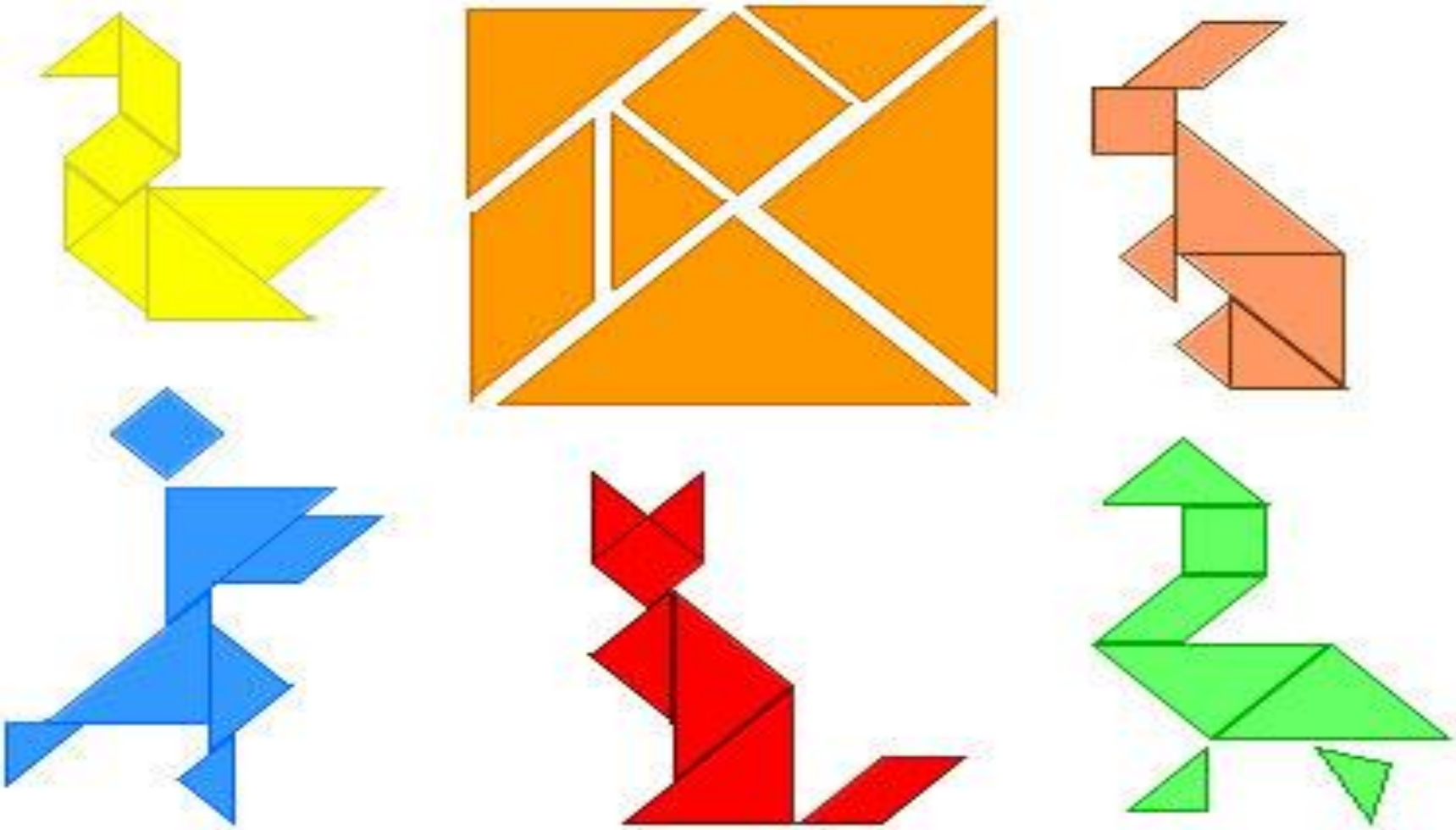

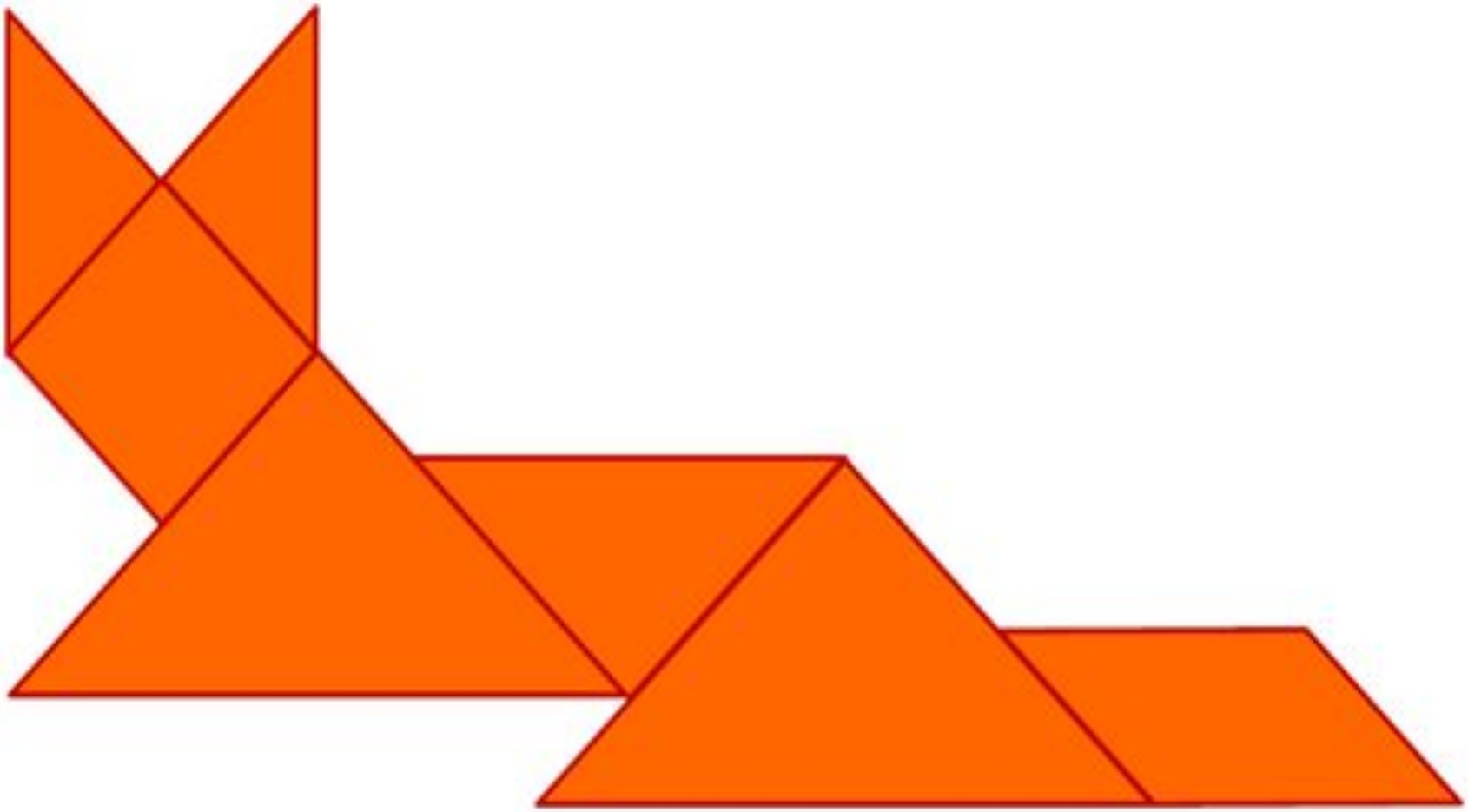