Презентация к уроку математики в 3 классе по теме « Закрепление знаний табличного умножения и деления»

Составила учитель начальных классов МБОУ СОШ №14

Письменская О.М.

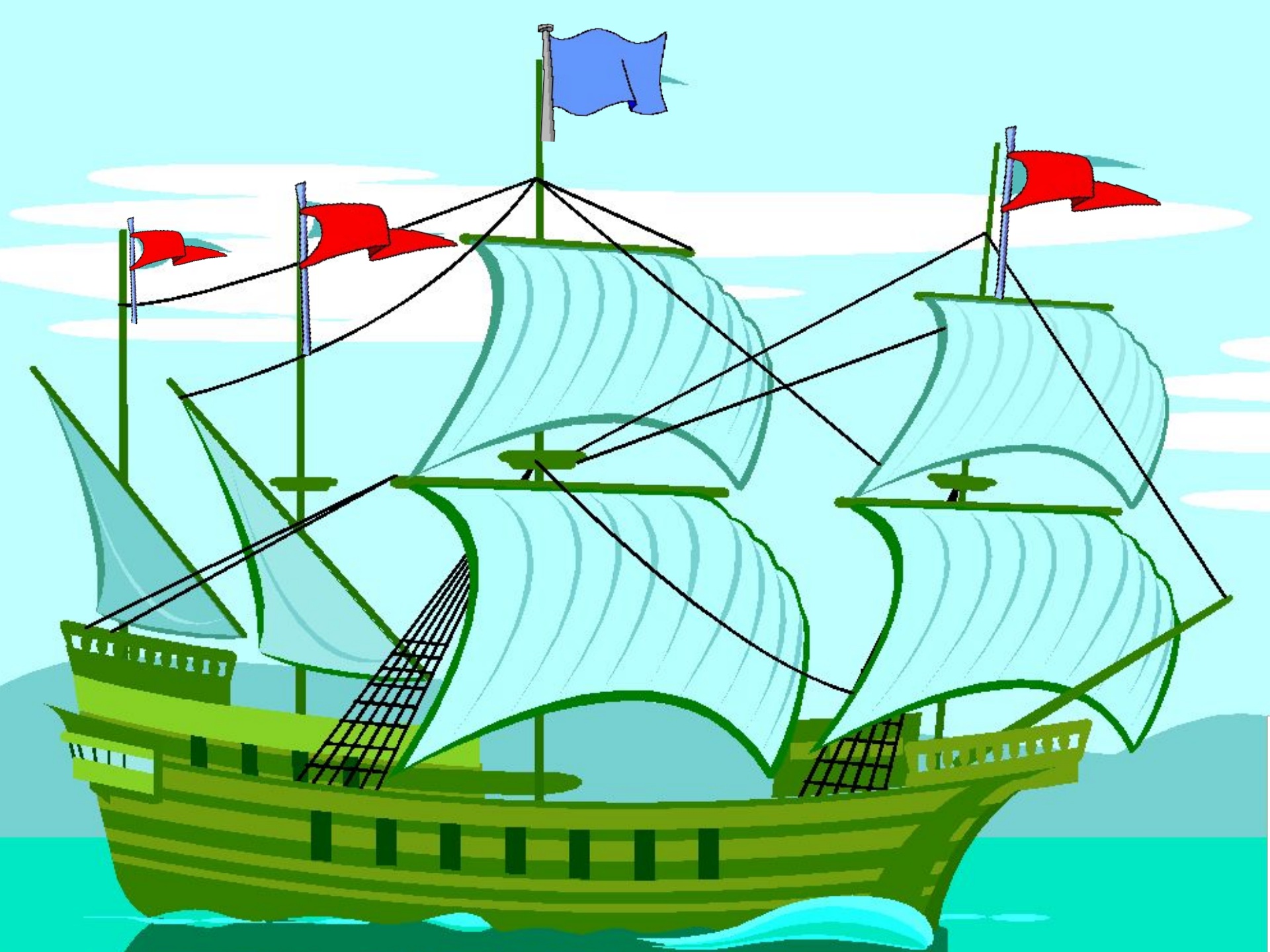

Устный счет

Арифметический диктант

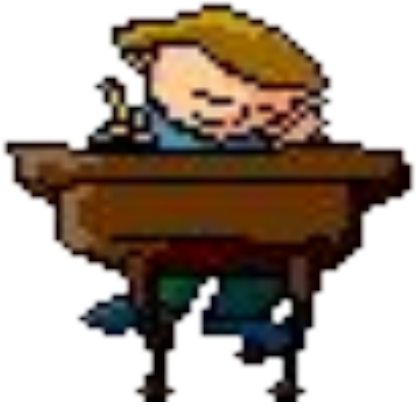

50 уменьшить в 5 раз

4 увеличить в 7 раз

10 увеличить в 8 раз

На сколько 60 больше чем40?

Во сколько раз 54 больше 6?

6 увеличить в 3 раза

Устный счет

Проверяем!

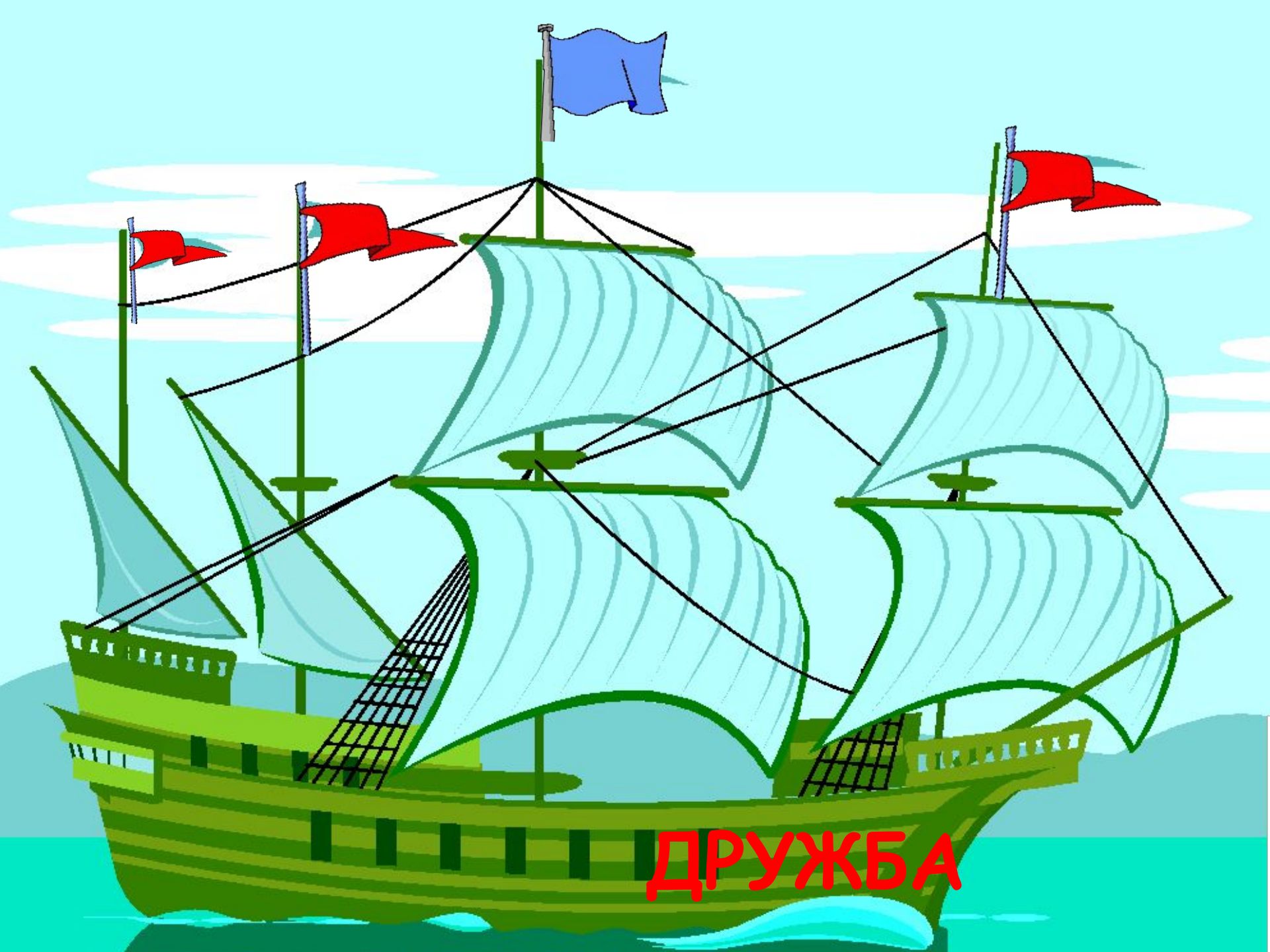

10, 28, 80, 20, 9, 18.

Р Б А Ж Д У

9, 10, 18, 20, 28, 80.

Д Р У Ж Б А

ДРУЖБА

Круговые примеры.

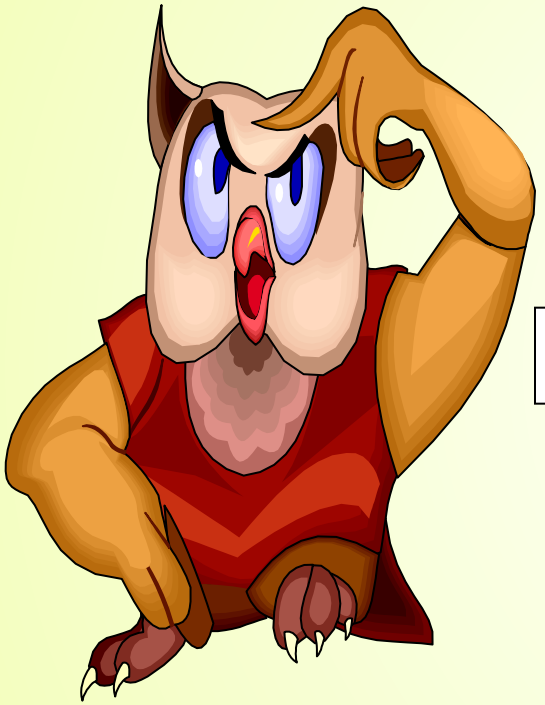

3+20

21+17

40+20

53-50

23+10

60-7

32+8

38-6

33-12

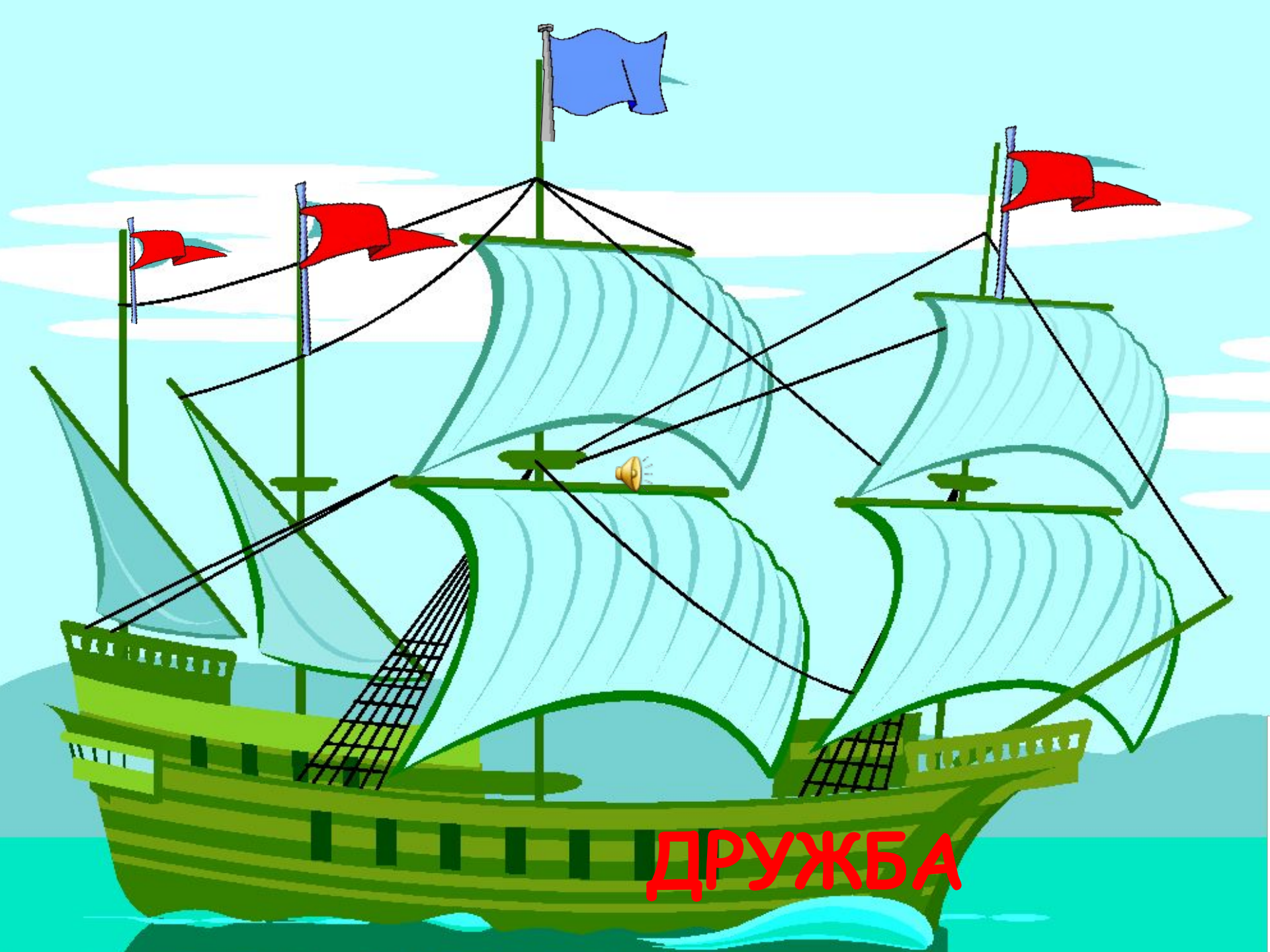
ДРУЖБА

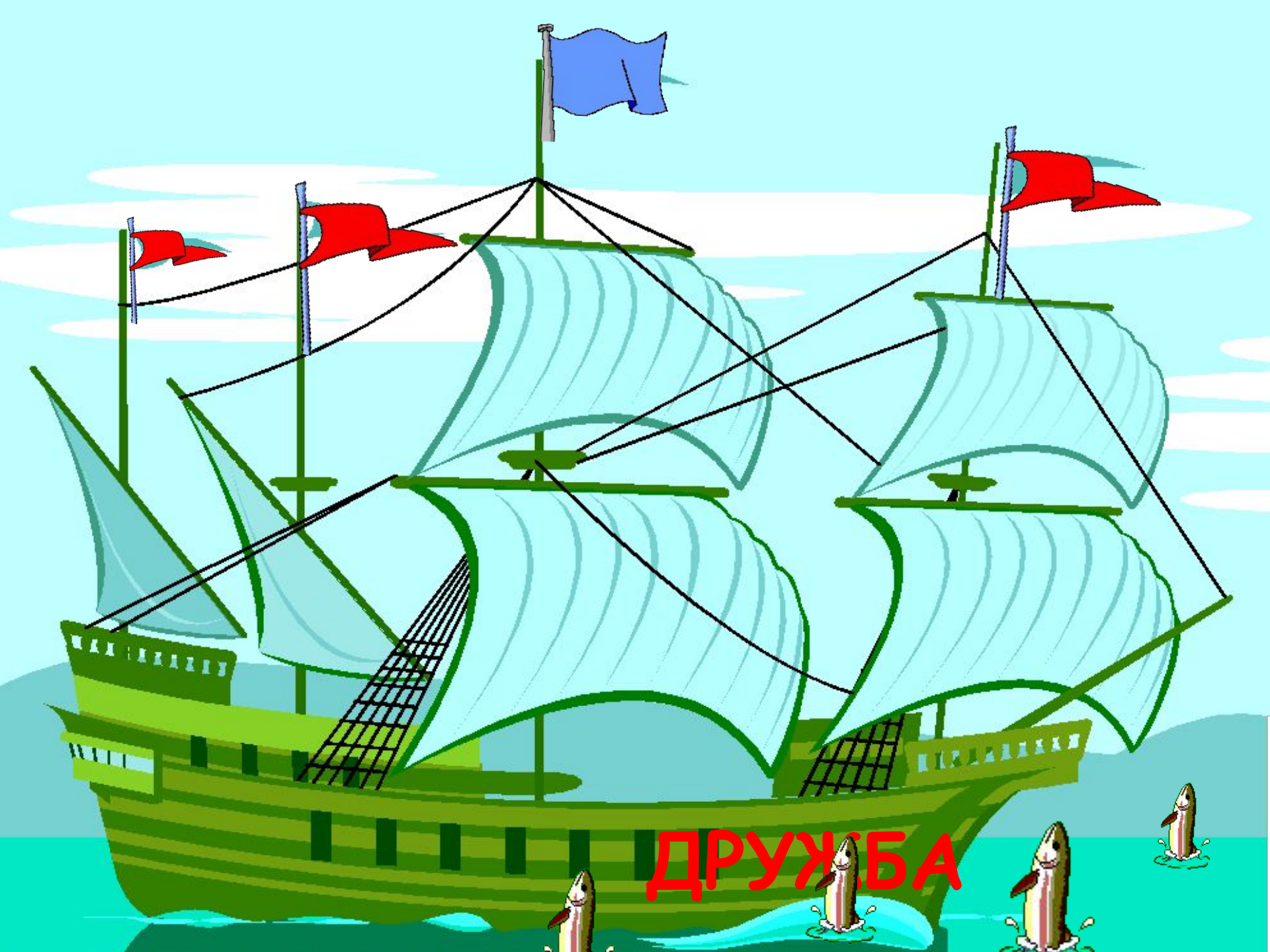
ДРУЖБА

«Рыбалка»

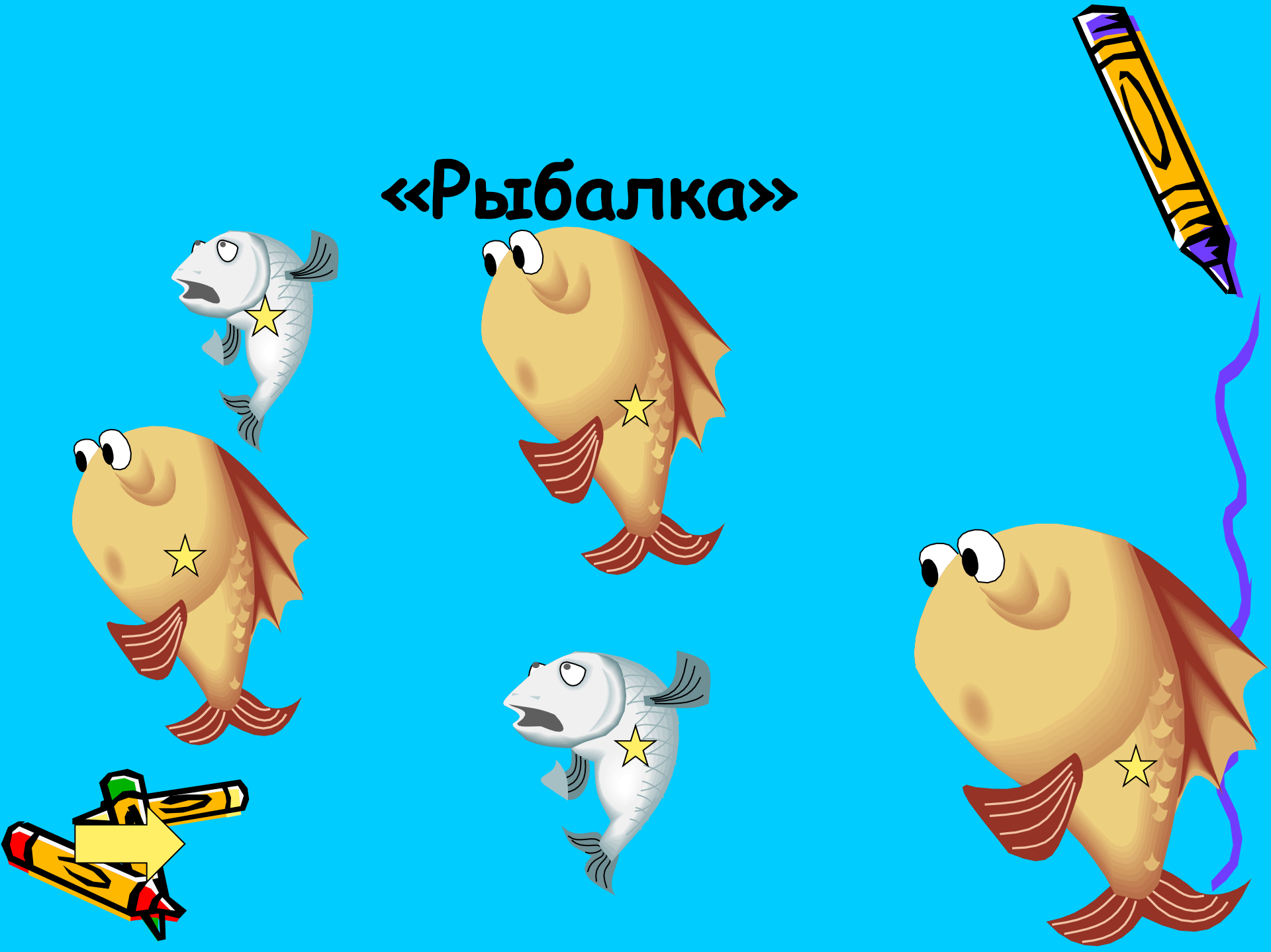

Задача

- В первый день рыбаки поймали 30кг рыбы, во второй день в 5 раз меньше, чем в первый, а в третий день на 18кг меньше, чем в первый и во второй день вместе. Сколько кг рыбы поймали в третий день?

Задача

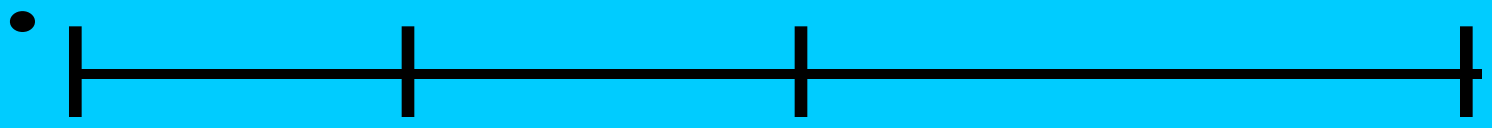

Задача

- В парке росло 3 ряда берез по 8 деревьев в каждом и 5 рядов кленов по 7 деревьев в каждом. Сколько всего деревьев росло в парке?

Задача

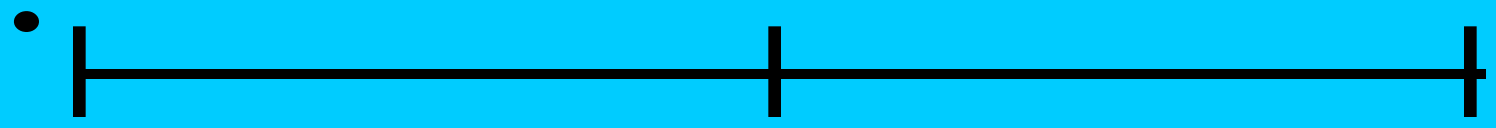

Задача

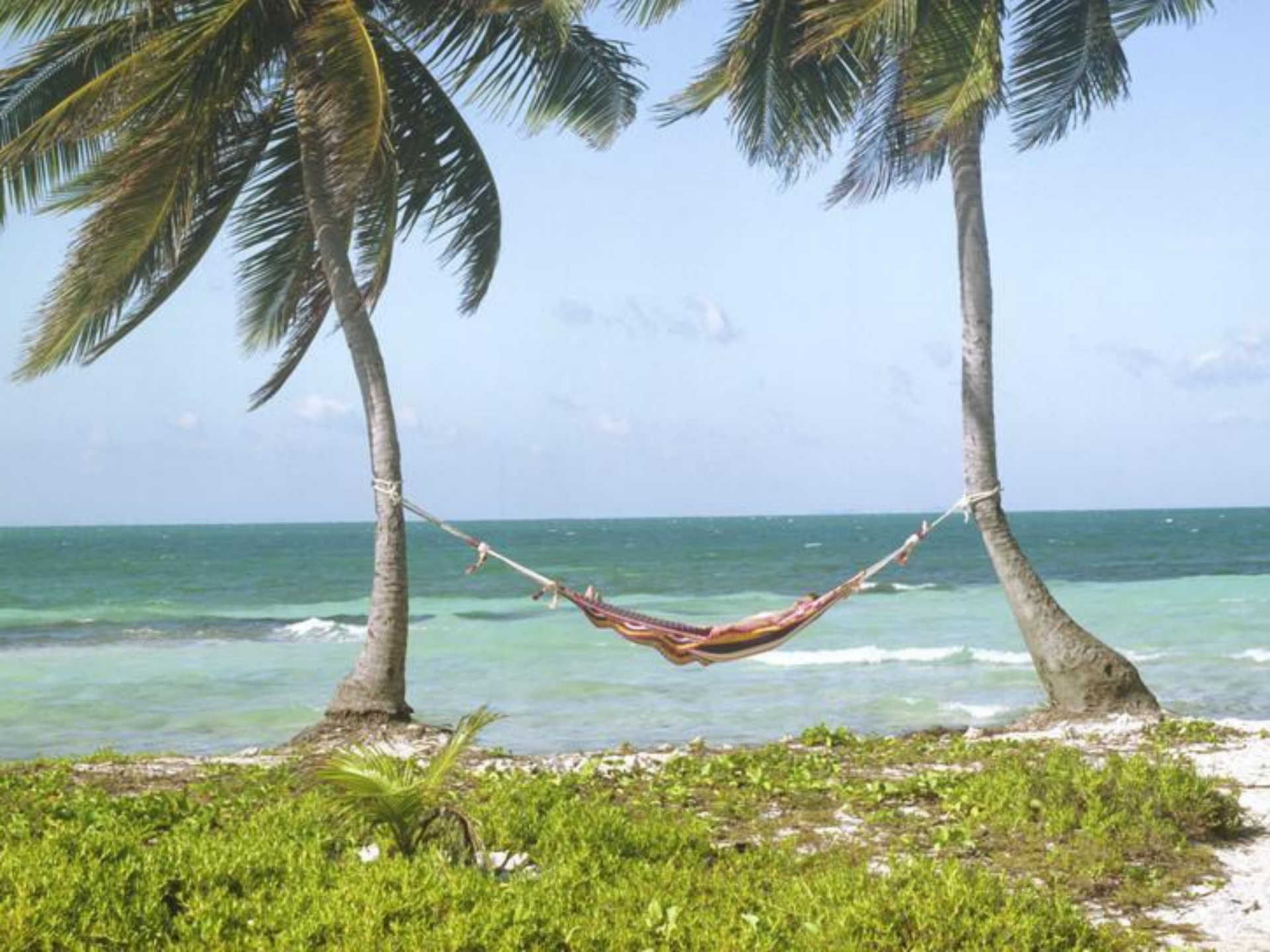

- **Длина прямоугольника 8см, а ширина на 3см меньше. Найди площадь и периметр прямоугольника.**

Отдохнём?

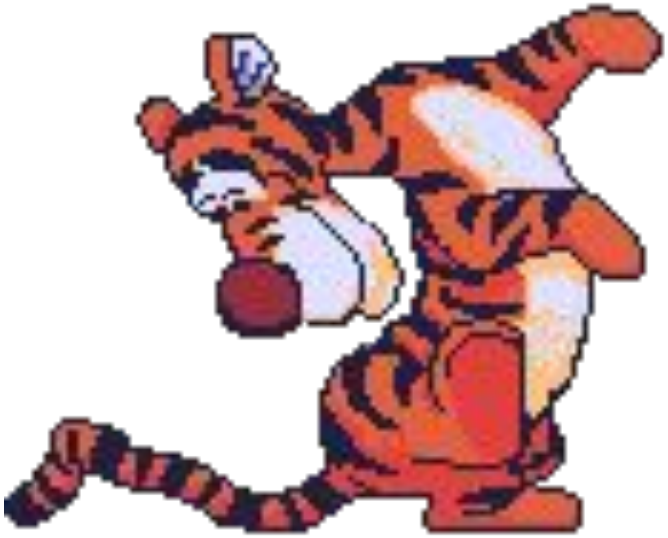

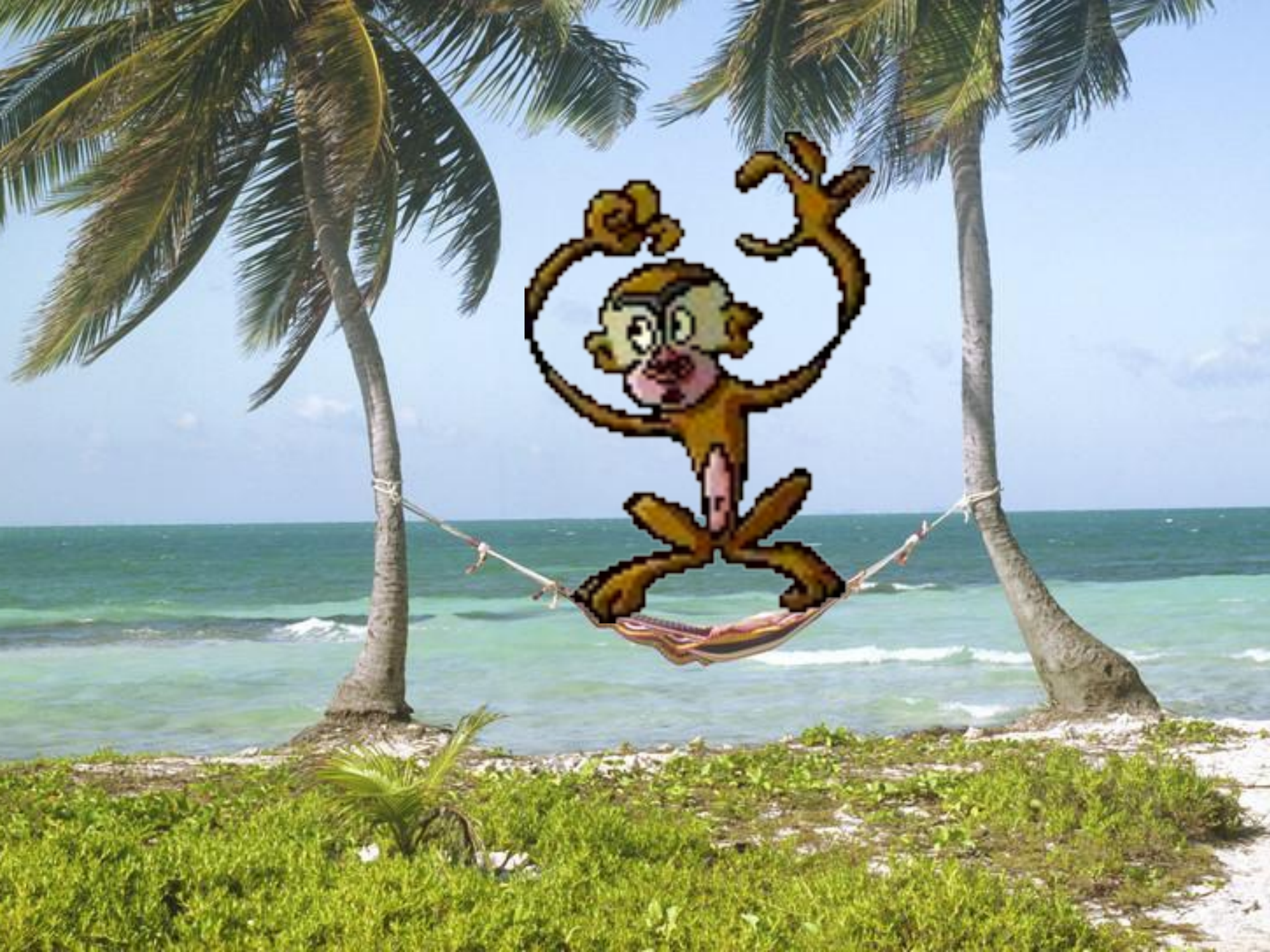

ПРОВЕРКА ЗНАНИЙ

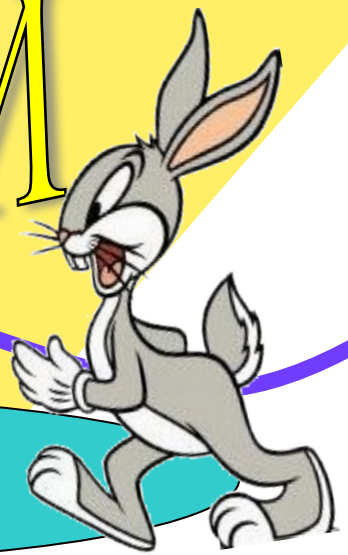

приступить

42

56

0

35

28

7 · 3 = ?

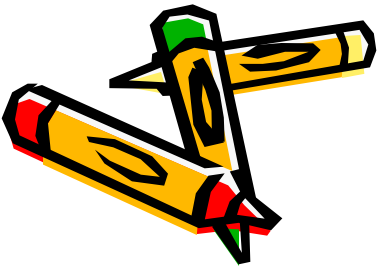

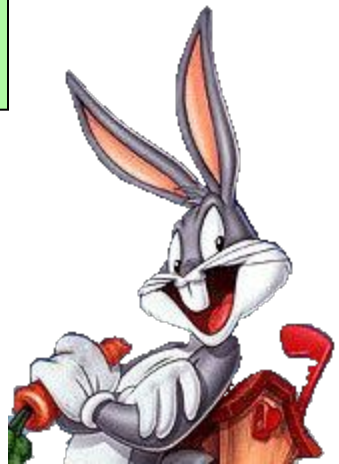

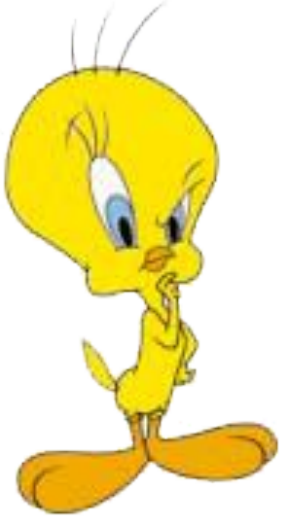

63

21

7

49

14

Неверно!

ВЕРНУТЬСЯ К ПРИМЕРУ

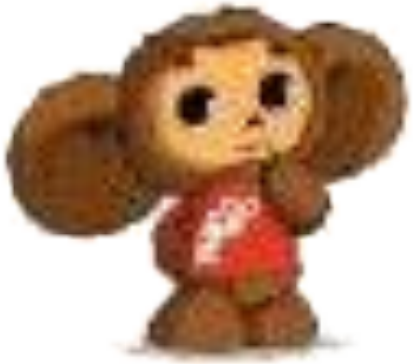

СЛЕДУЮЩИЙ
ПРИМЕР

48

56

72

32

8

8 · 2 = ?

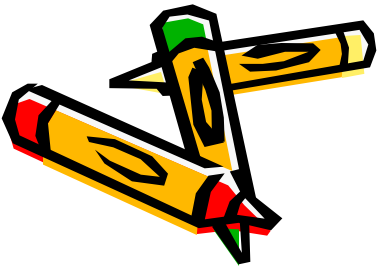

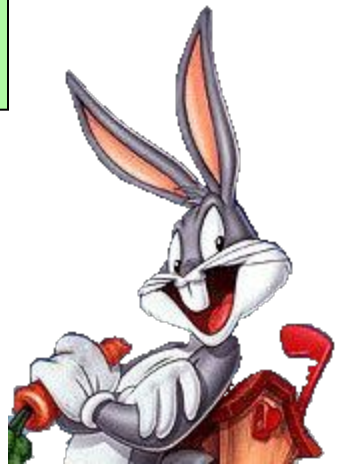

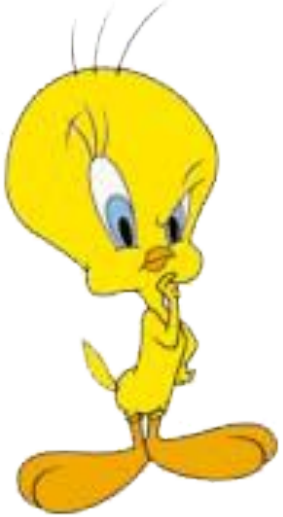

64

24

0

40

16

Неверно!

ВЕРНУТЬСЯ К ПРИМЕРУ

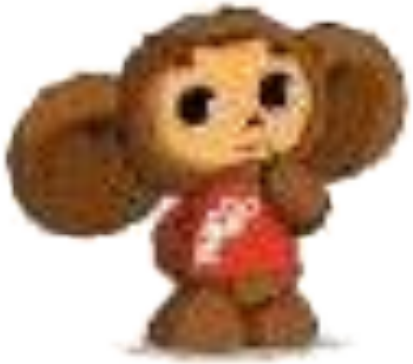

СЛЕДУЮЩИЙ ПРИМЕР

20

30

10

25

15

5 · 2 = ?

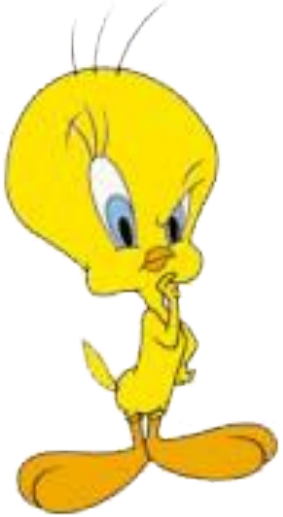

5

40

35

0

45

Неверно!

ВЕРНУТЬСЯ К ПРИМЕРУ

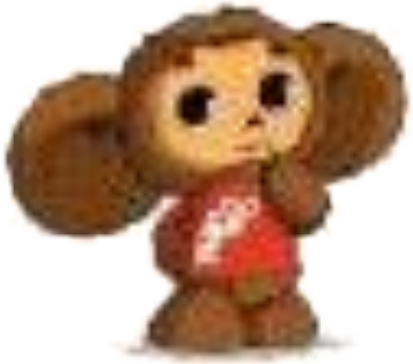

СЛЕДУЮЩИЙ ПРИМЕР

20

30

10

25

15

5 · 5 = ?

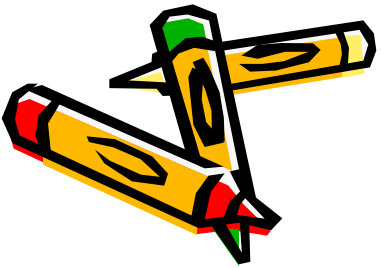

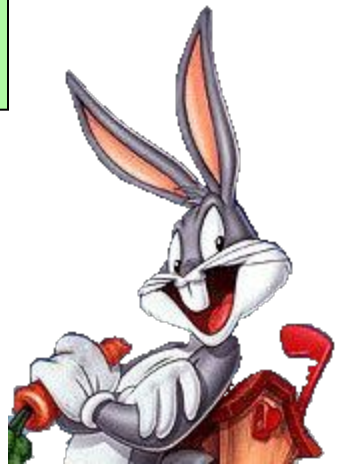

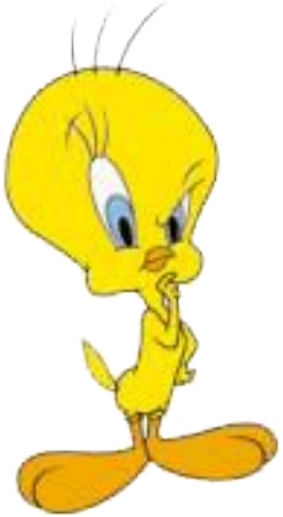

5

40

35

0

45

Неверно!

ВЕРНУТЬСЯ К ПРИМЕРУ

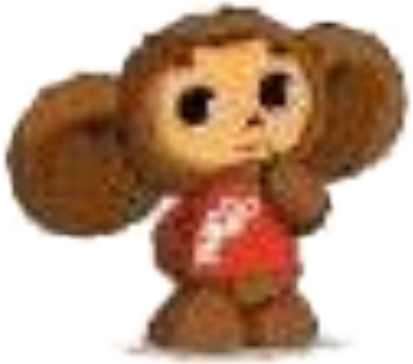

СЛЕДУЮЩИЙ ПРИМЕР

81

72

36

0

45

9 · 3 = ?

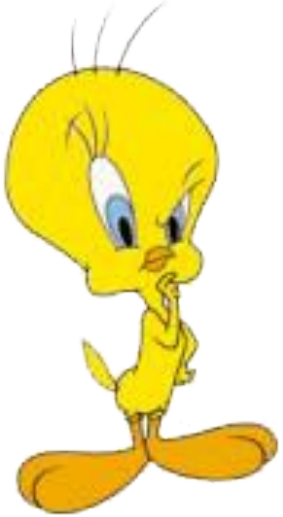

63

54

27

9

18

Неверно!

ВЕРНУТЬСЯ К ПРИМЕРУ

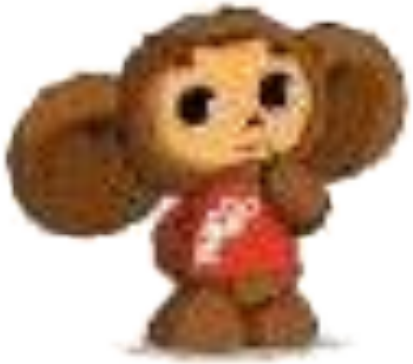

СЛЕДУЮЩИЙ ПРИМЕР

20

30

10

25

15

5 · 8 = ?

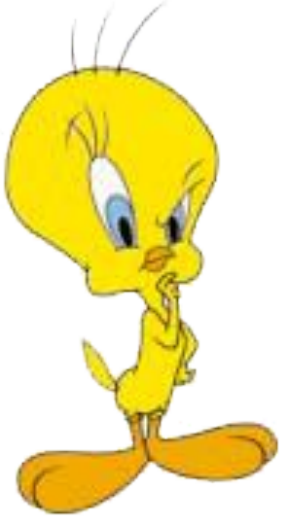

5

40

35

0

45

Неверно!

ВЕРНУТЬСЯ К ПРИМЕРУ

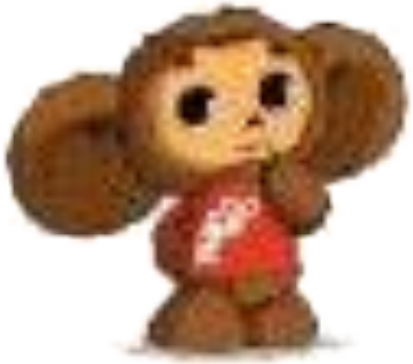

СЛЕДУЮЩИЙ ПРИМЕР

42

30

12

36

18

6 · 3 = ?

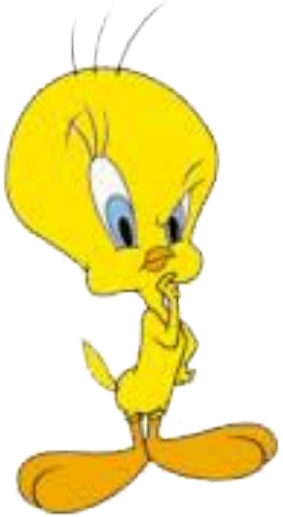

6

24

54

0

48

Неверно!

ВЕРНУТЬСЯ К ПРИМЕРУ

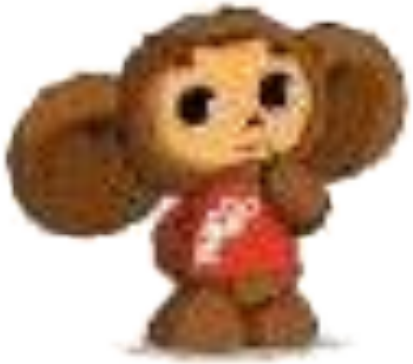

СЛЕДУЮЩИЙ ПРИМЕР

20

30

10

25

15

5 · 7 = ?

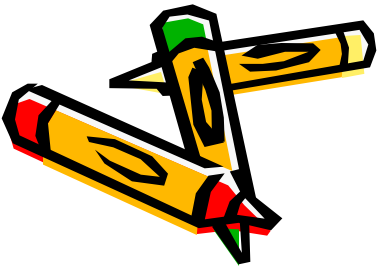

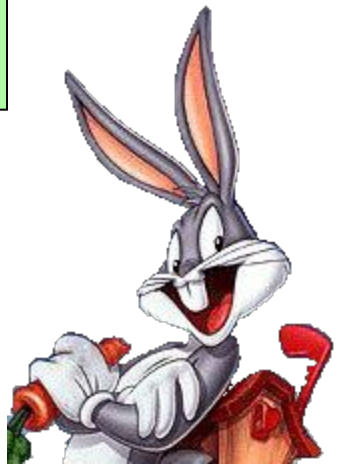

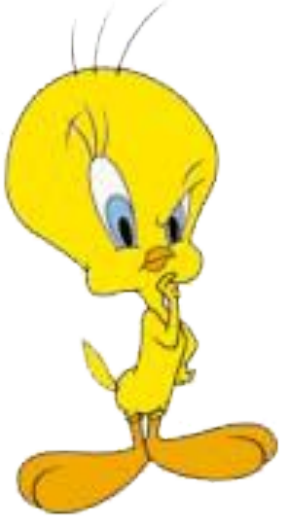

5

40

35

0

45

Неверно!

ВЕРНУТЬСЯ К ПРИМЕРУ

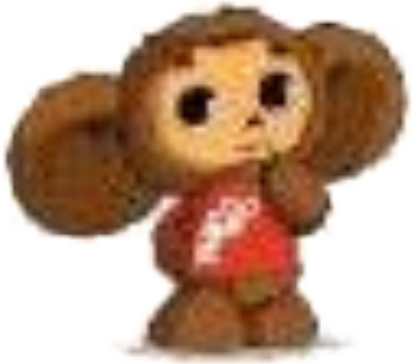

СЛЕДУЮЩИЙ ПРИМЕР

48

56

72

32

8

8 · 3 = ?

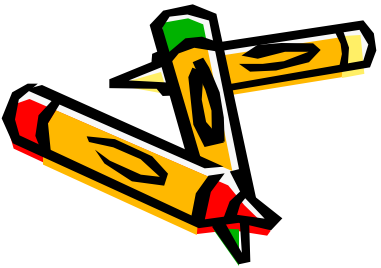

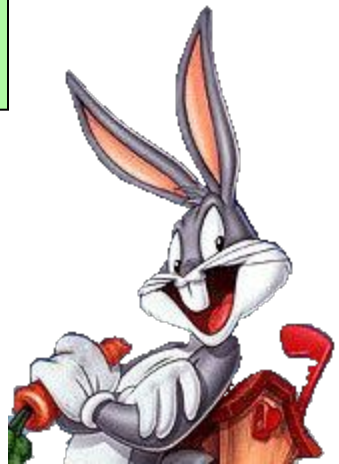

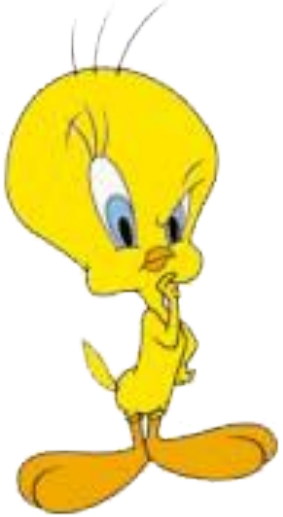

64

24

0

40

16

Неверно!

ВЕРНУТЬСЯ К ПРИМЕРУ

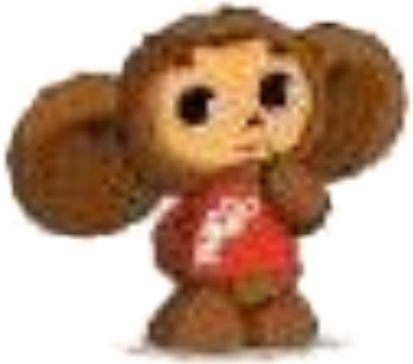

СЛЕДУЮЩИЙ ПРИМЕР

20

30

10

25

15

5 · 9 = ?

5

40

35

0

45

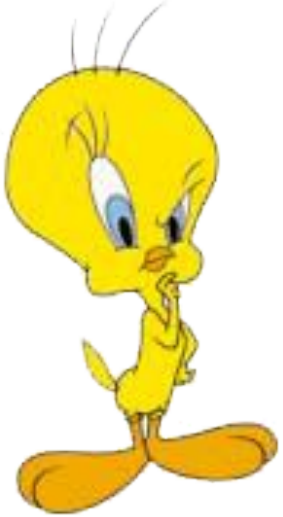

Неверно!

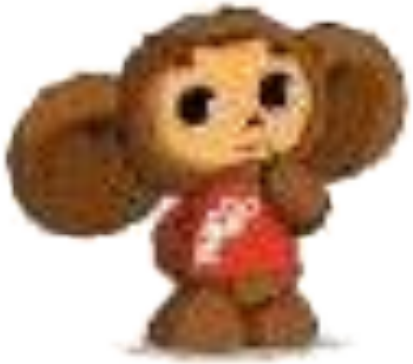

ВЕРНУТЬСЯ К ПРИМЕРУ

МОЛОДЕЦ!!!!!!!!!...

ПРОВЕРКА

пройдена

Молодцы!

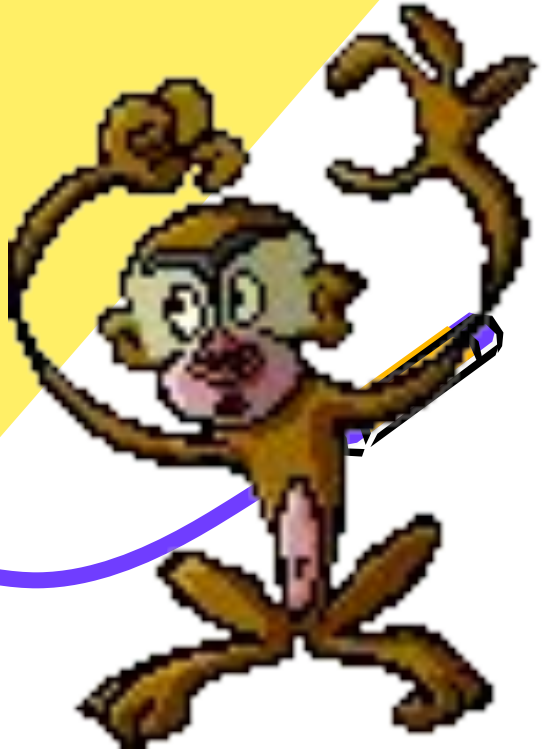

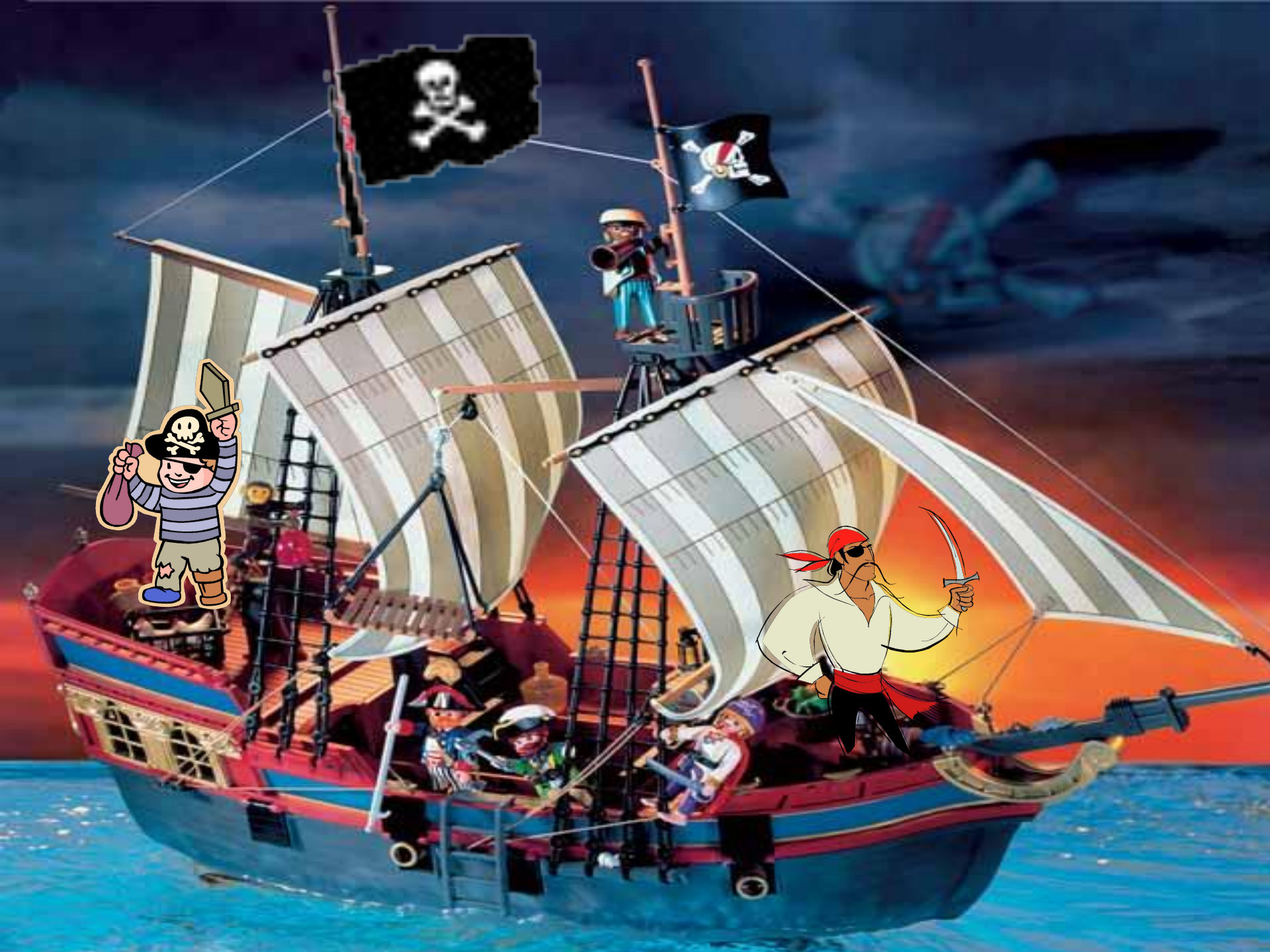

Самостоятельная работа

Вариант 1

86-12+ 32:8

36 : 4 – 35 : 7

70 – 36:6+12

Вариант 2

37+3-35:7

56:8 + 7x6

90 – 40:5 - 30

Отдых для глаз

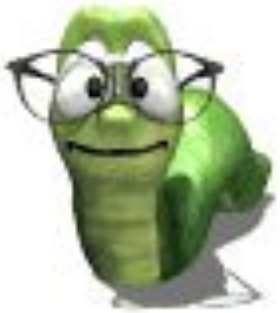

Отдых для глаз

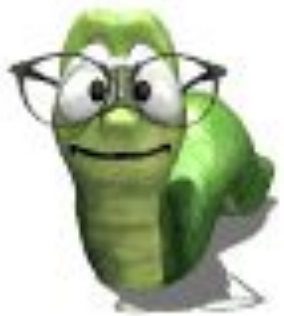

Отдых для глаз

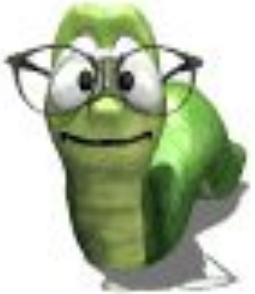

Выполни задания говорящего попугая

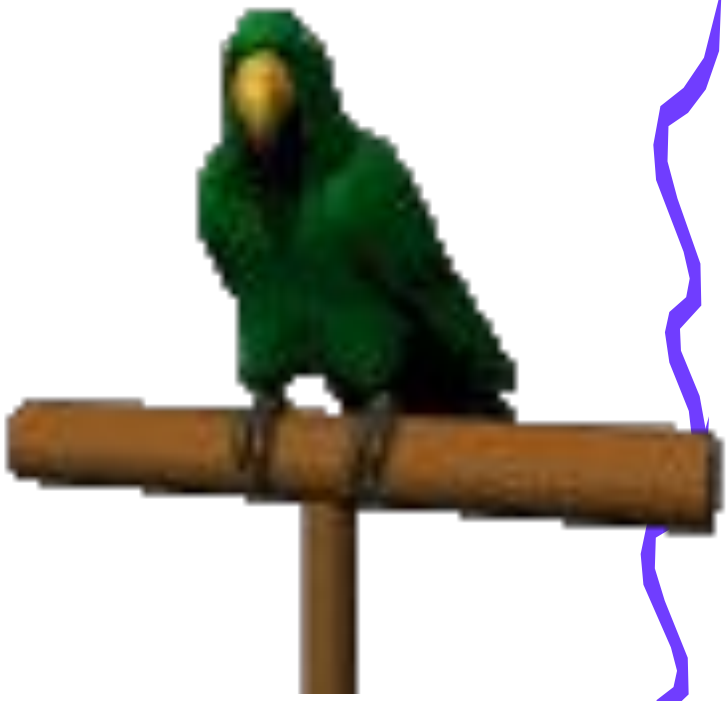

Сравни величины

5 дм 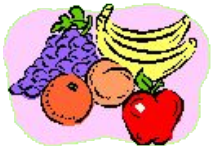 41 см

56 мм 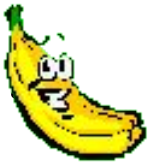 6 см

1 дм 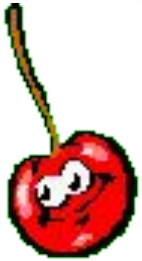 10 см

3 см 2 мм 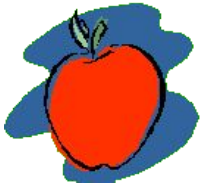 2 см 3 мм

Домашнее задание

1.

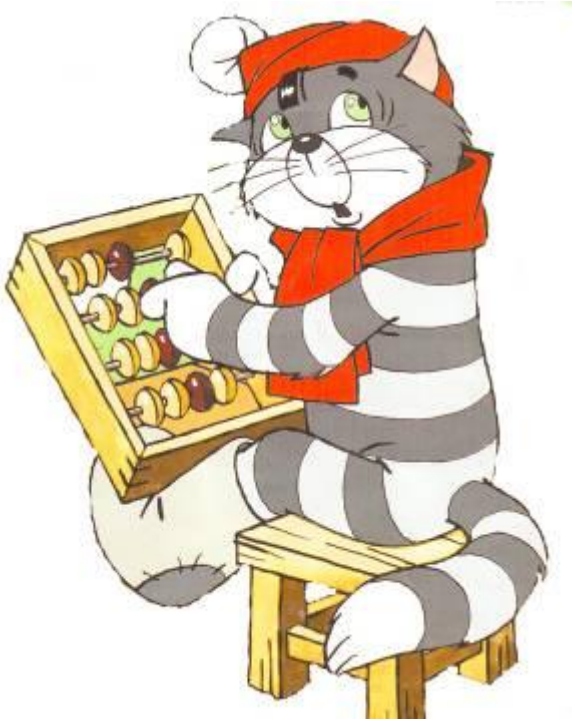

Учебник.