Открытый урок по математике

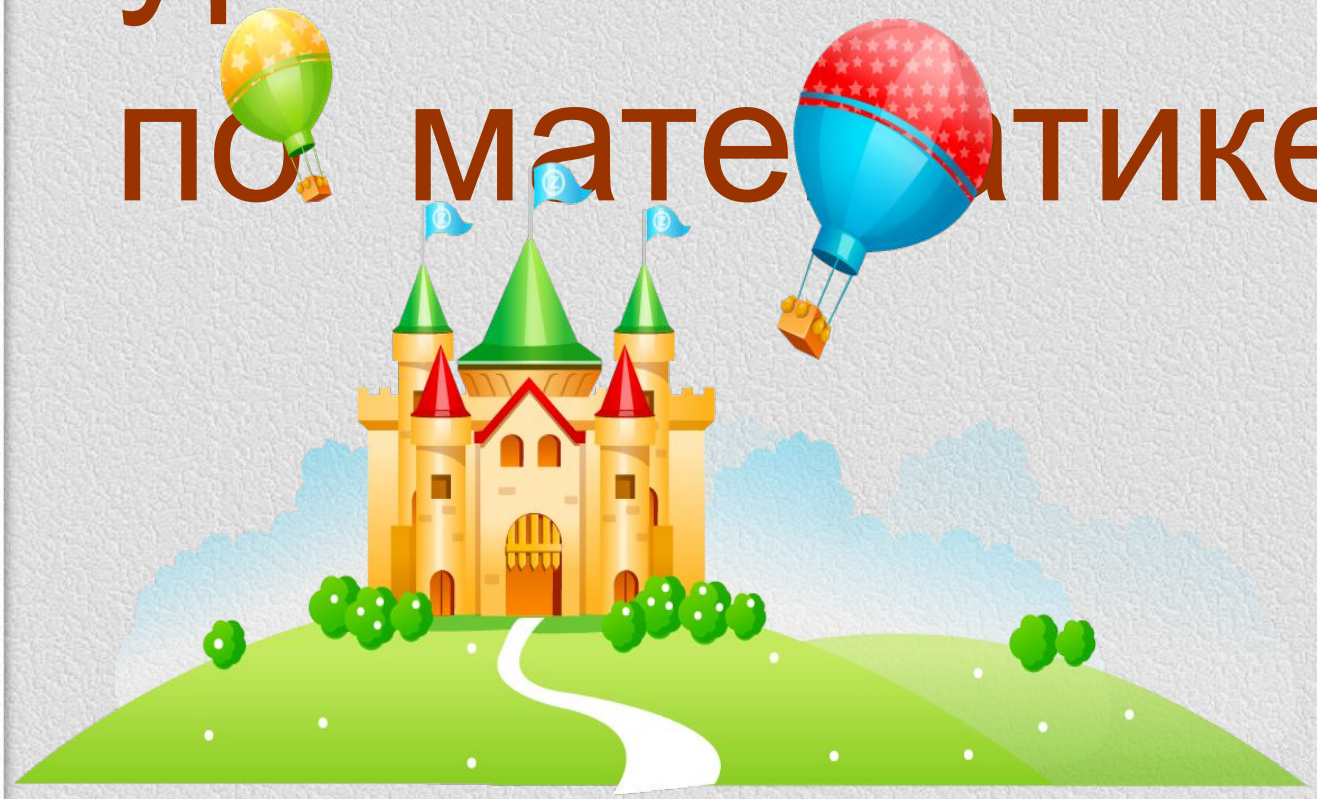

Учитель начальных классов Трегубова марина Владимировна
МБОУ ОСОШ №1 п. Октябрьский Пермский край

Страна «Математика»

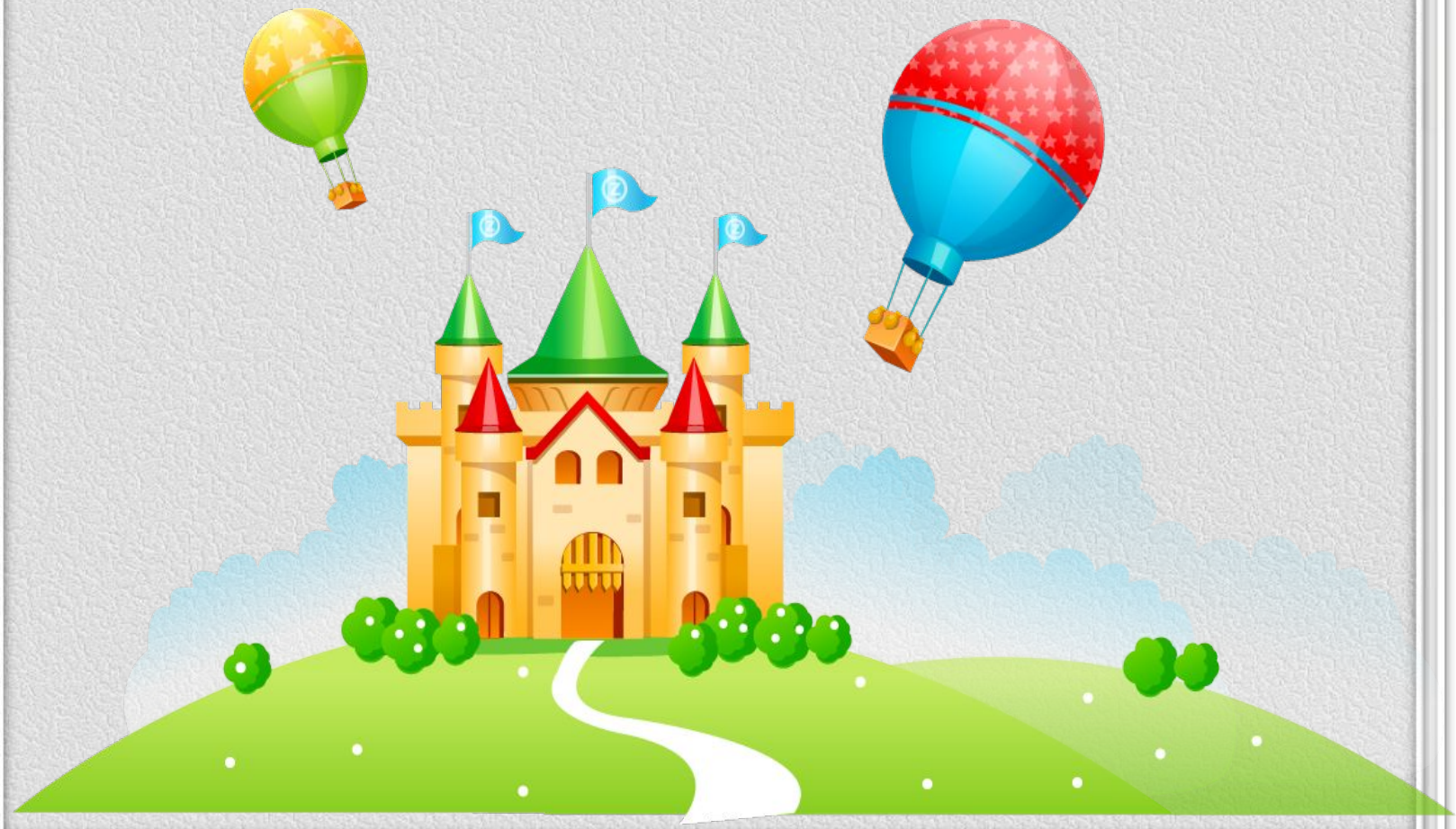

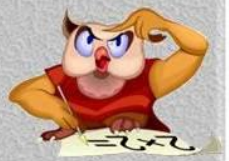

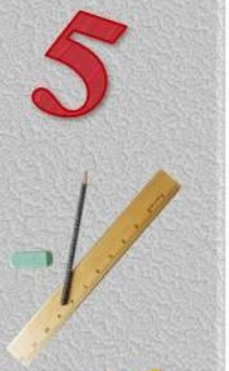

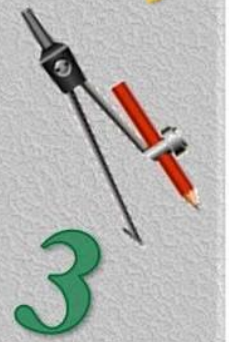

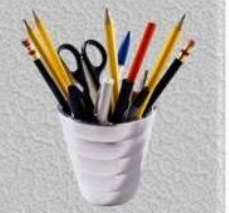

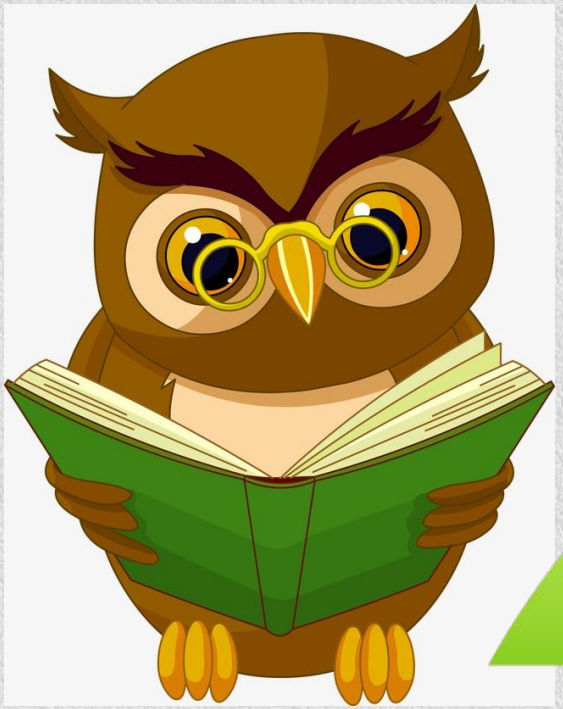

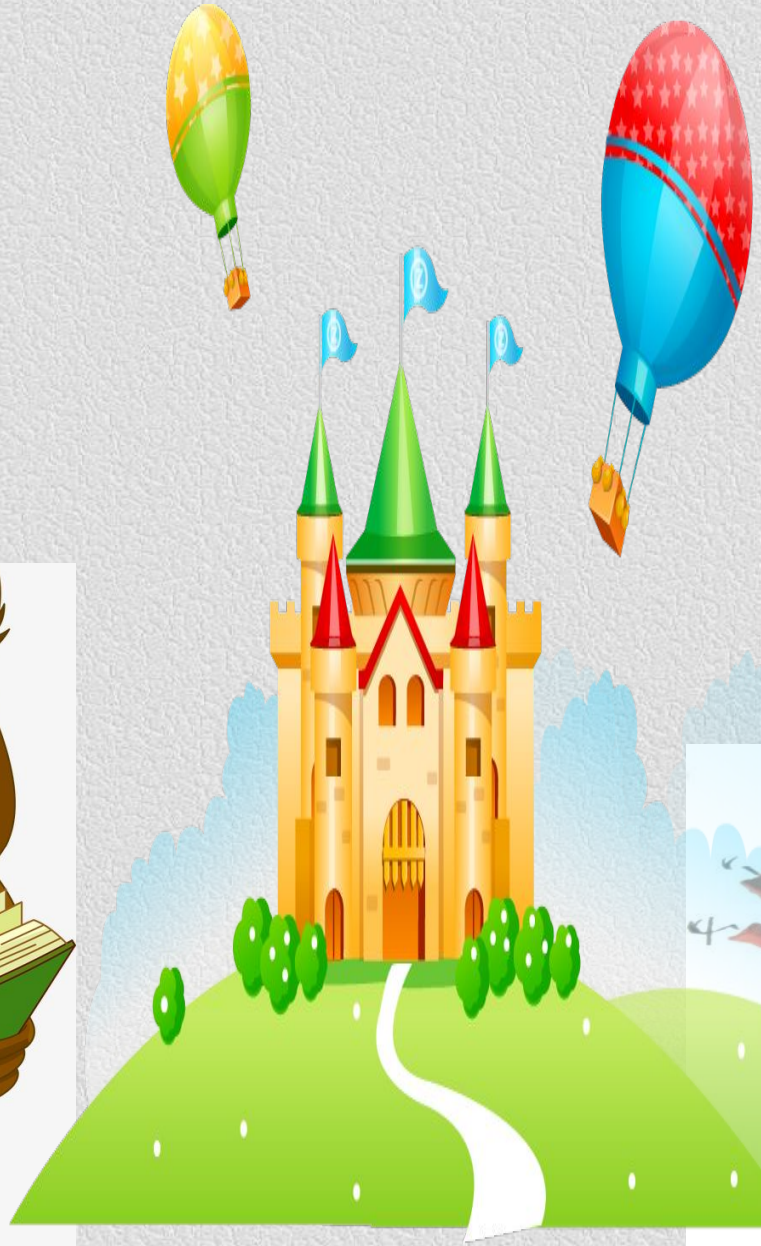

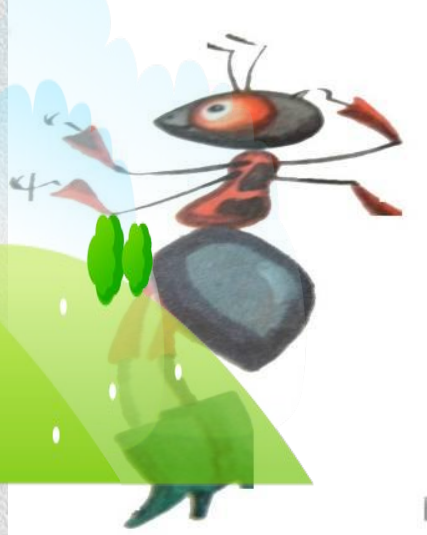

Расселите птичек в дома.

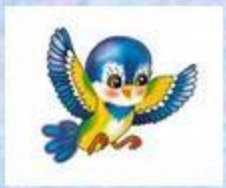

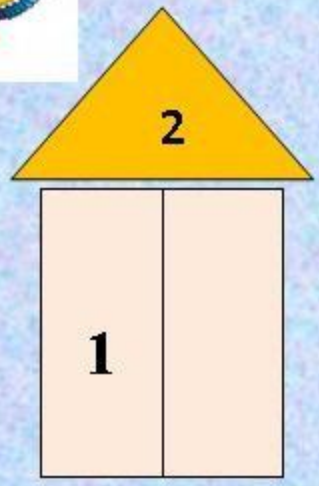

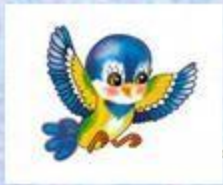

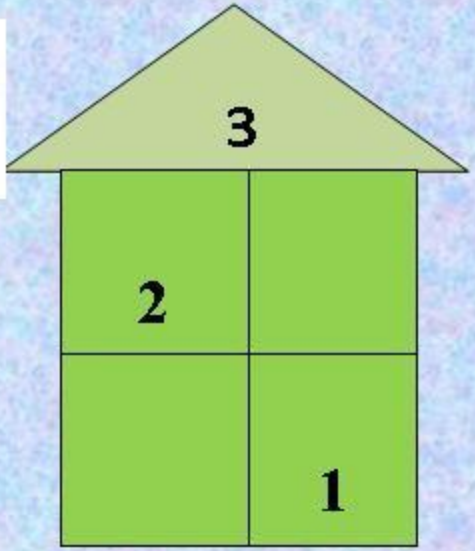

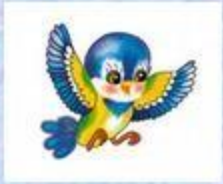

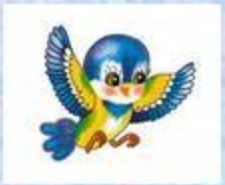

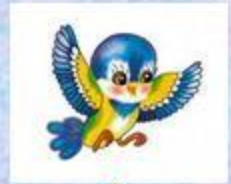

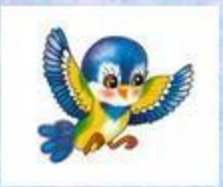

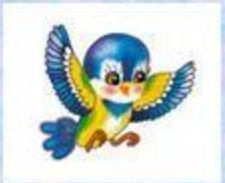

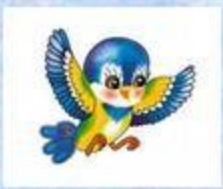

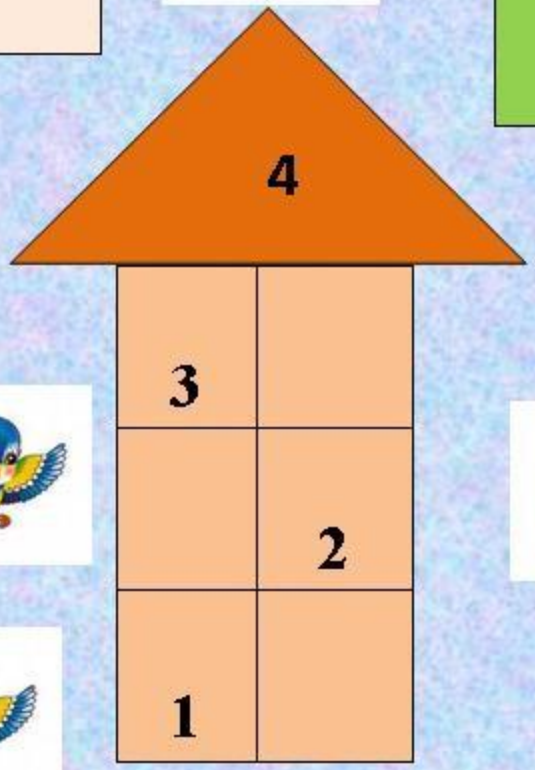

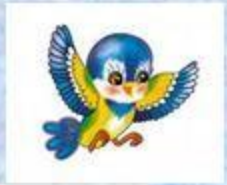

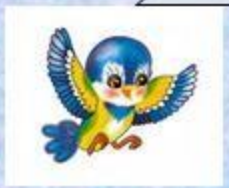

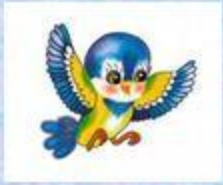

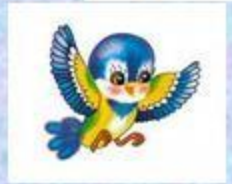

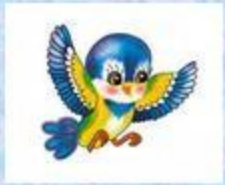

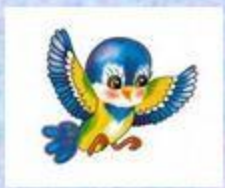

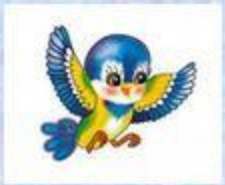

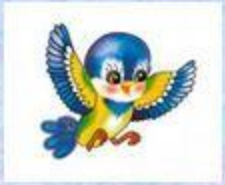

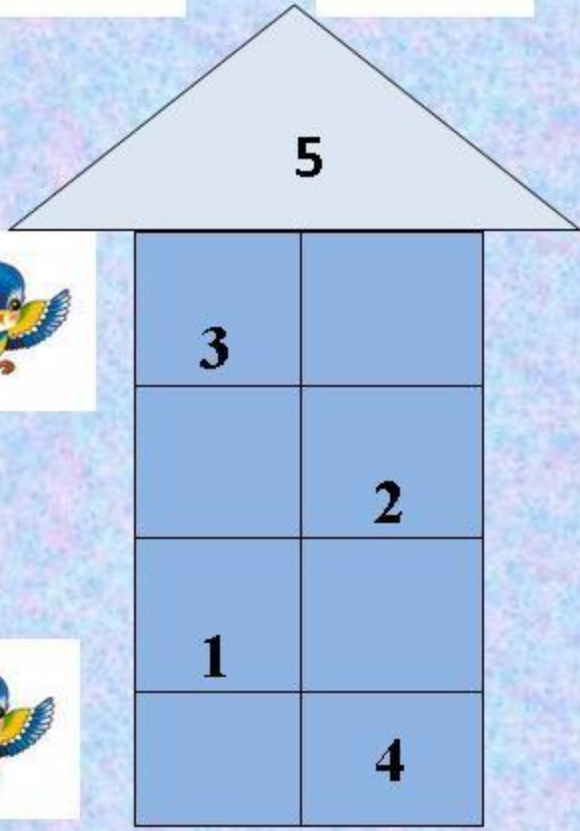

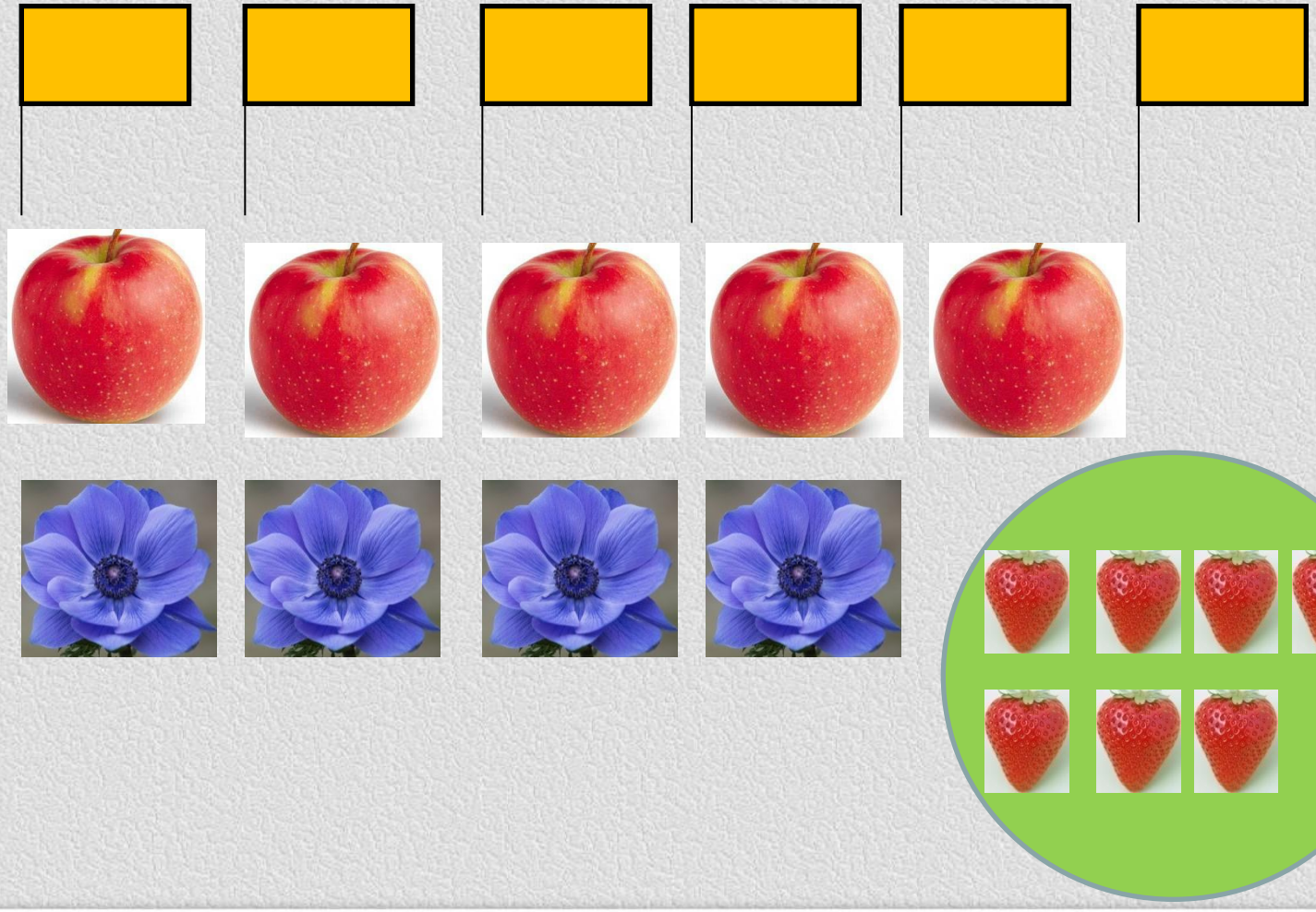

Определи, какая запись подходит к рисунку слева, а какая — к рисунку справа.

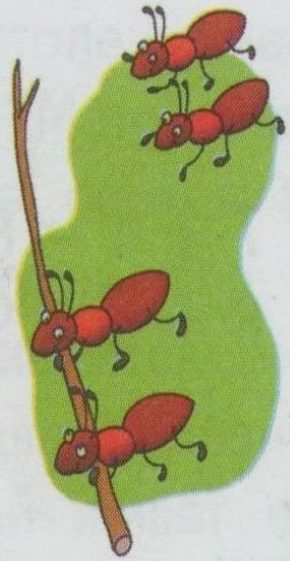

4 + 1
4 − 3
4 − 1
5 − 1
4 − 2
2 + 2

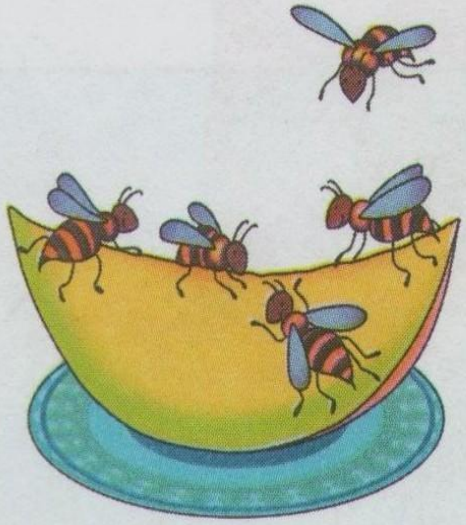

Составь рассказ по записи 4 − 3.

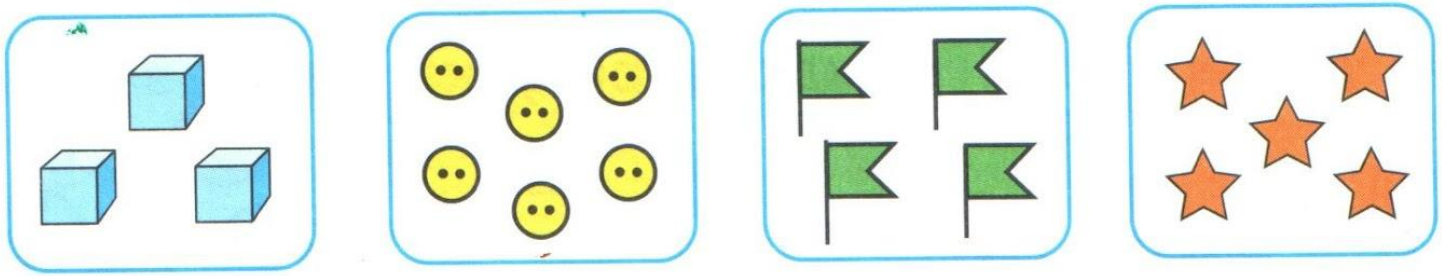

1 2 3 4 5 6 7

1 2 3 4 5 6

2 3

2

1 3

1 4

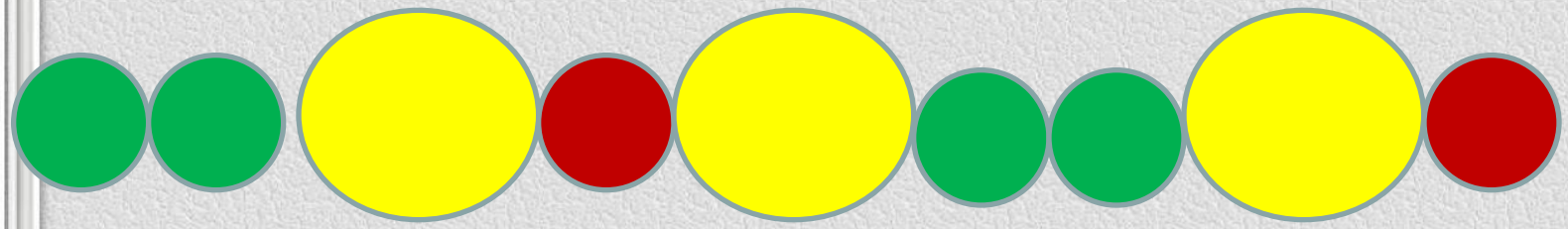

6 6 6 6 6 6 6 6 6

МОЛОДЦЫ!!
Спасибо за урок!

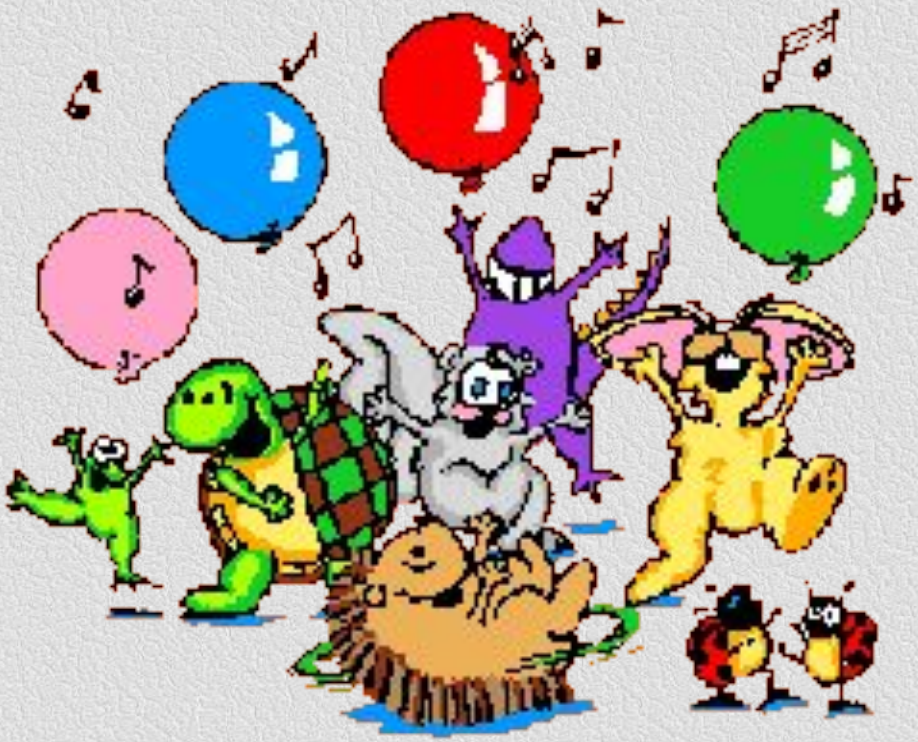