90 30 6 60 47 8 10 9

6 8 9 10 30 47 60 90

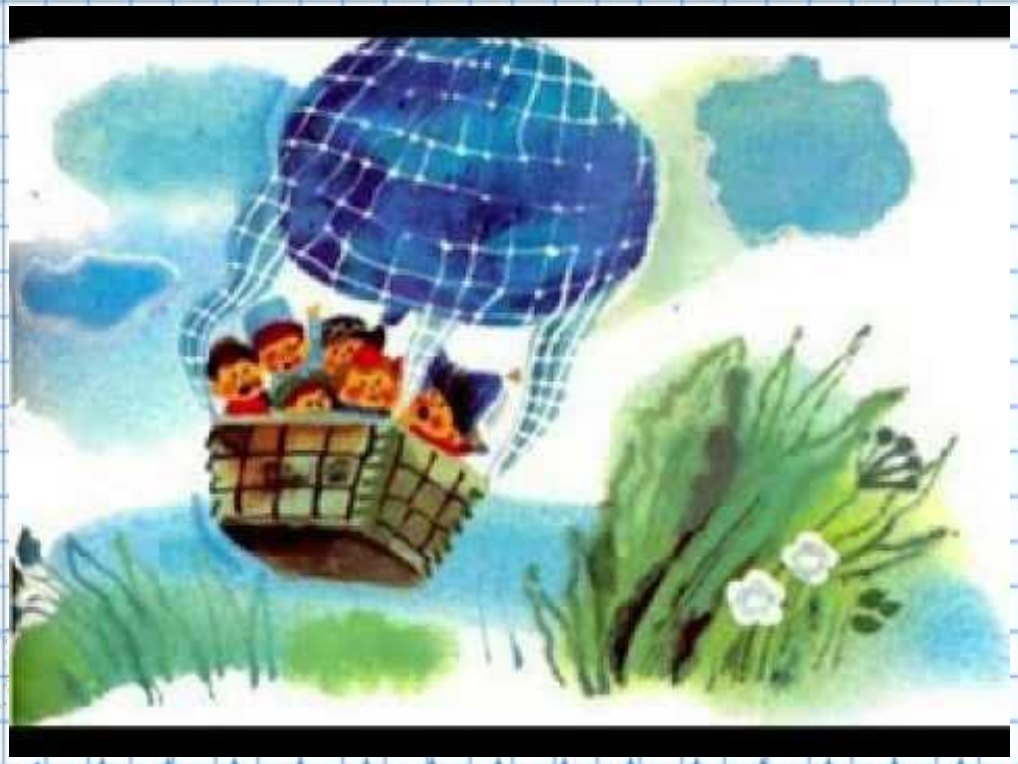

Ekaterina050466

7 + 5 = 12

15 – 8 = 7

8 + 5 = 13

6 + 6 = 12

13 – 5 = 8

8 + 9 = 17

9 + 8 = 17

7 + 4 = 11

9 + 6 = 15

14 – 7 = 7

18 – 9 = 9

16 – 9 = 7

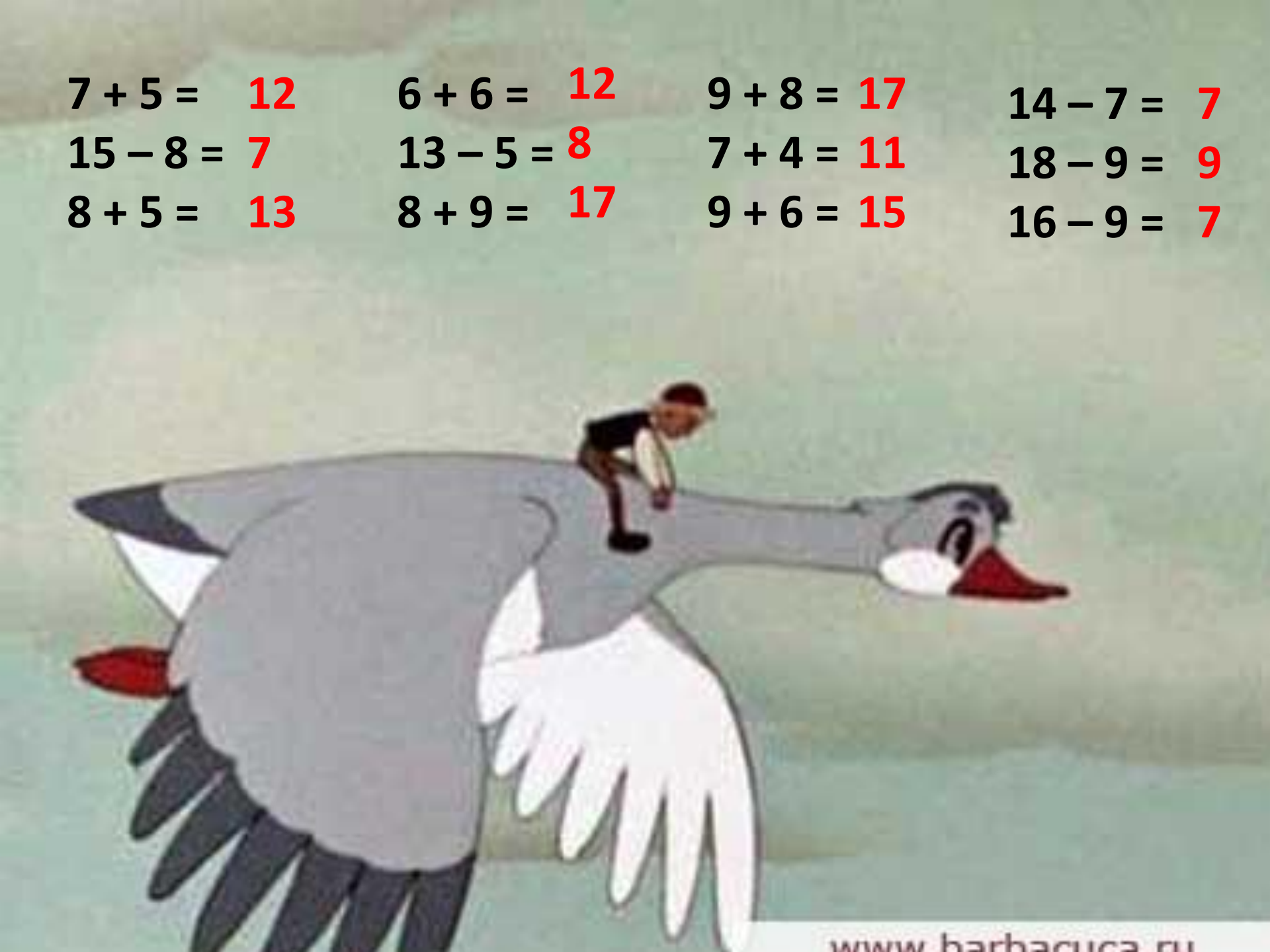

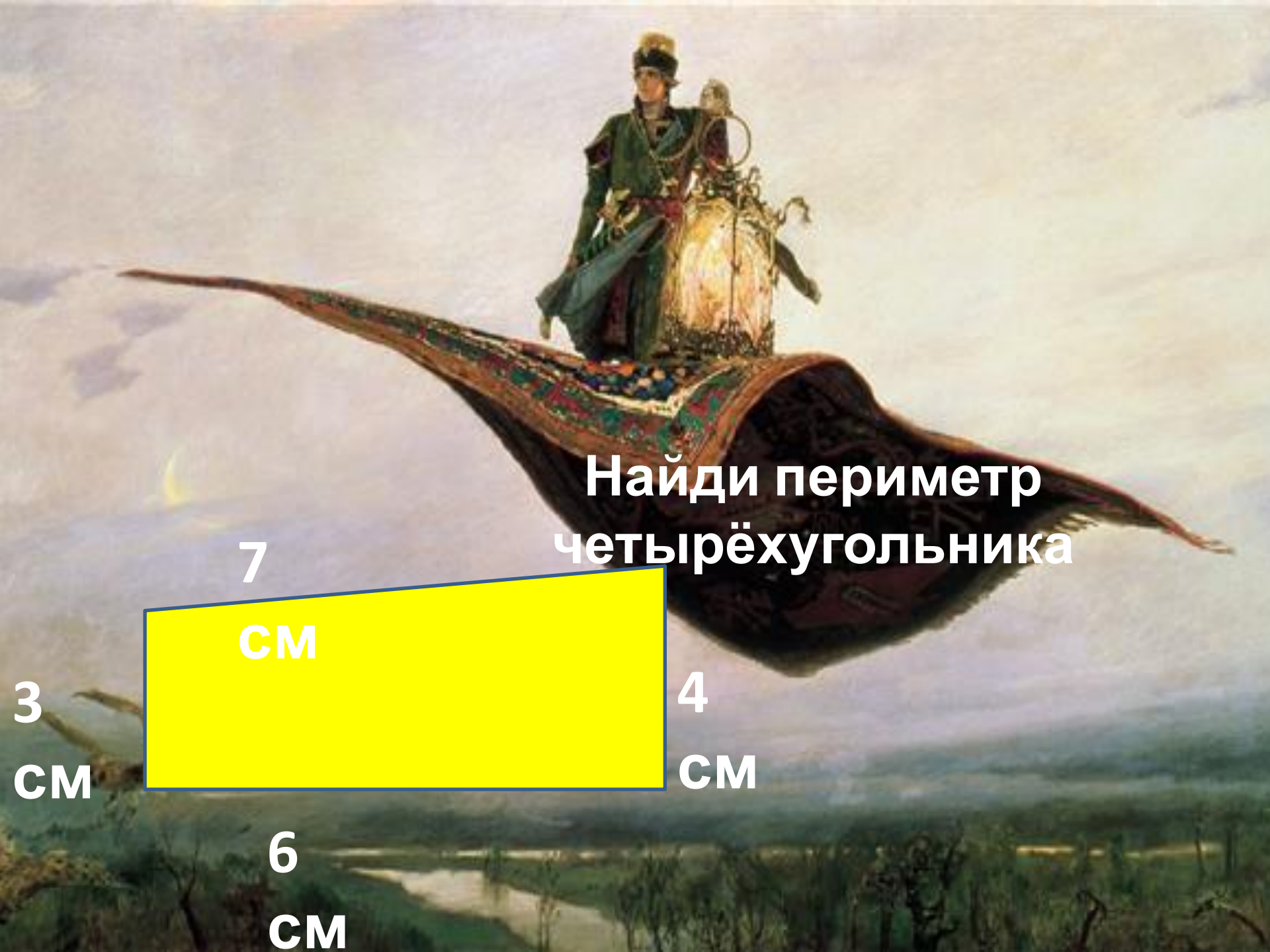
Найди периметр четырёхугольника
7 см
3 см
4 см
6 см

$$P_{пр.} = 7 + 4 + 6 + 3 \text{ (см)}$$

$$P_{пр.} = 20\text{см}$$

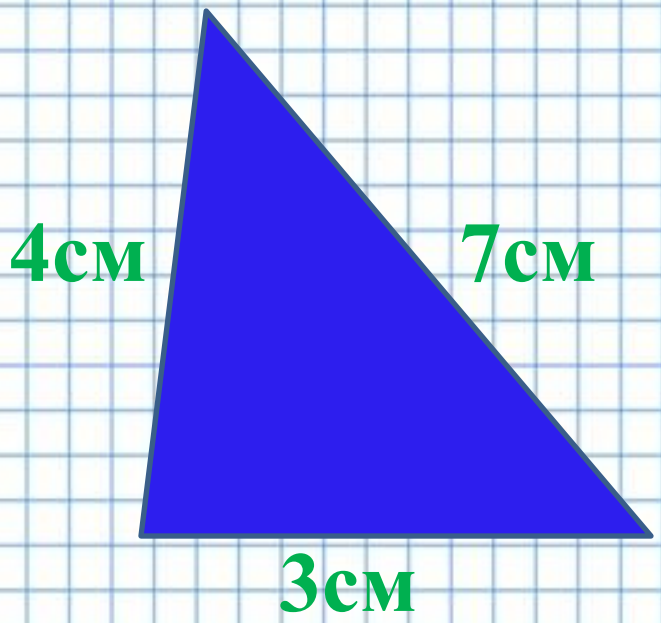

$$P_{тр.} = 3 + 4 + 7 \text{(см)}$$

$$P_{тр.} = 14\text{см}$$

Ekaterina050466

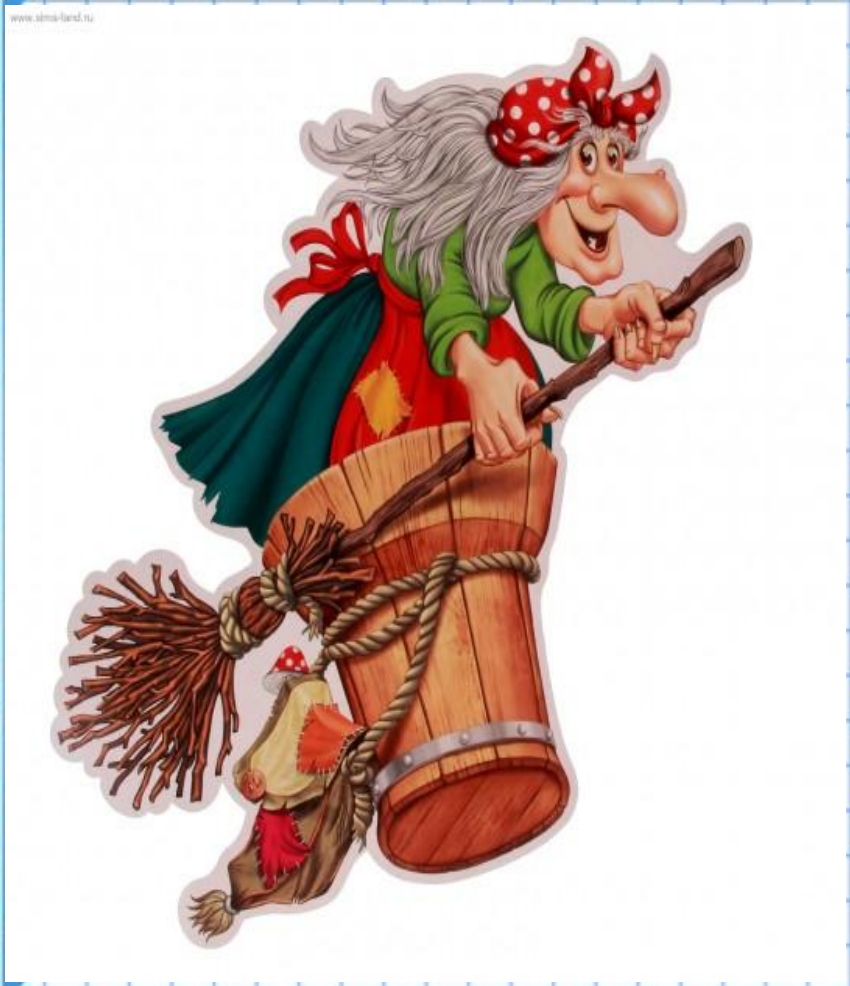

20+4+30+6= 60

2+40+10+10+8=70

60+20+3+6= 89

Ekaterina050466

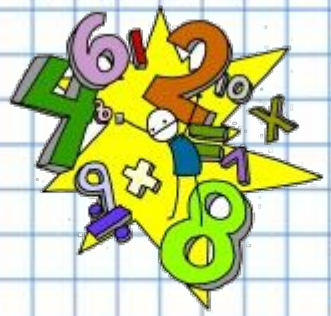

Случаи сложения вида

36 +2, 36 + 20

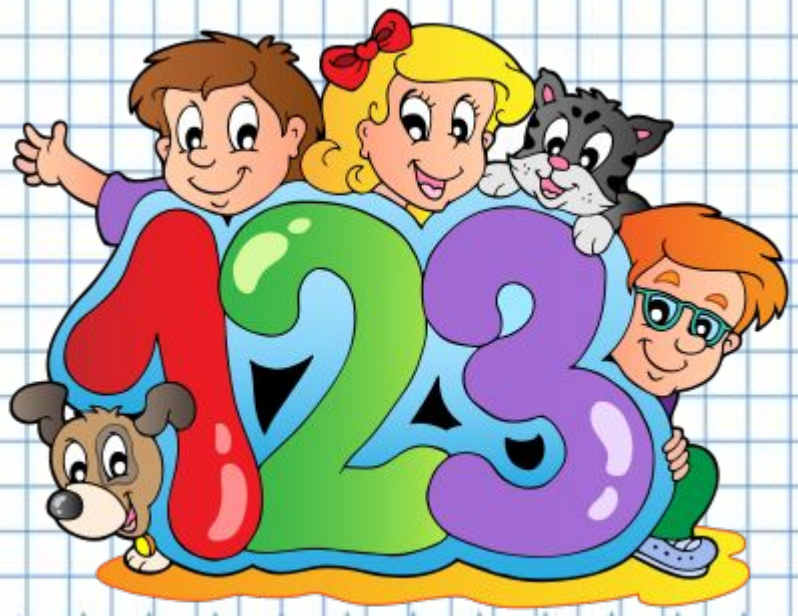

Подготовила
учитель начальных классов
МБОУ «СОШ №34»
Г. Симферополя
Порядникова Любовь Сергеевна

Ekaterina050466

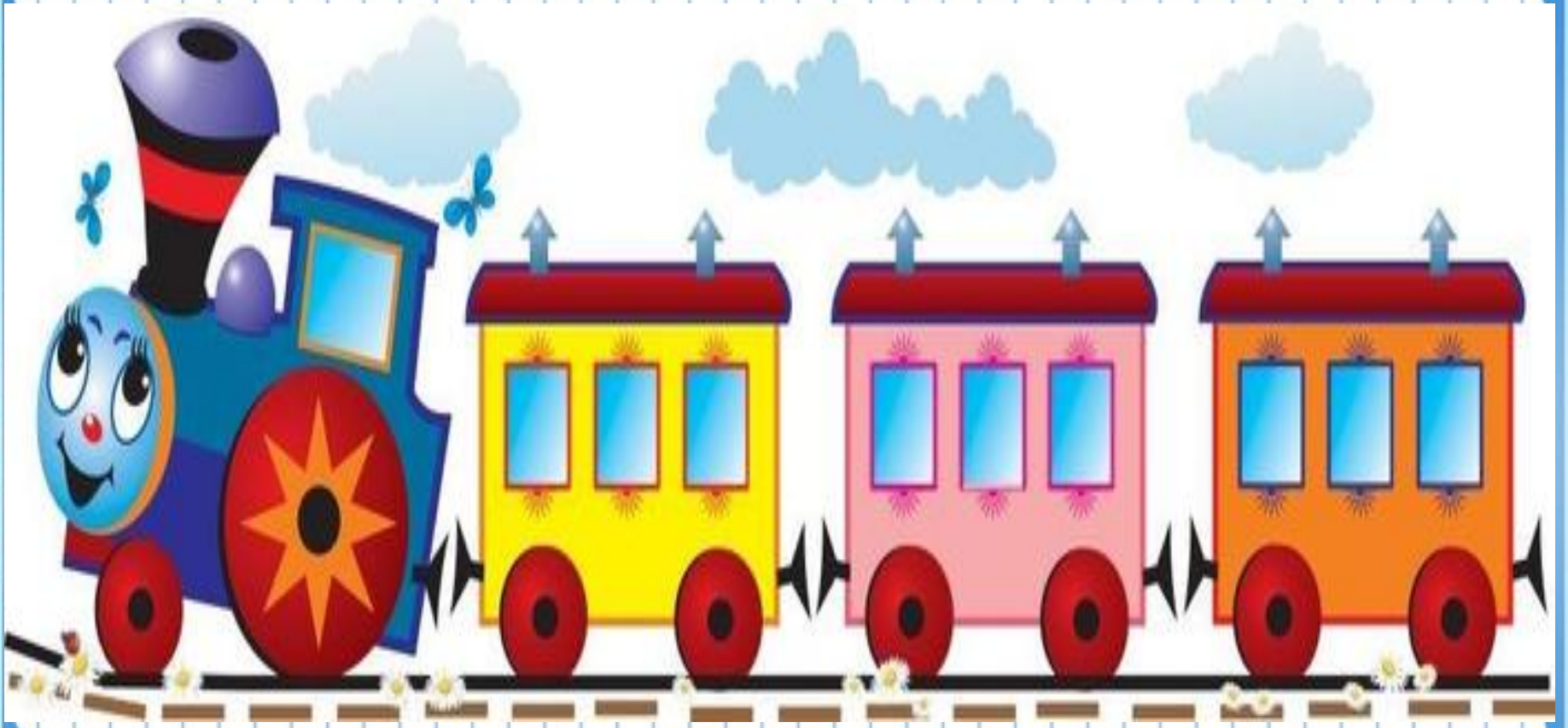

Ekaterina050466

Гимнастика для глаз «В Простоквашино»

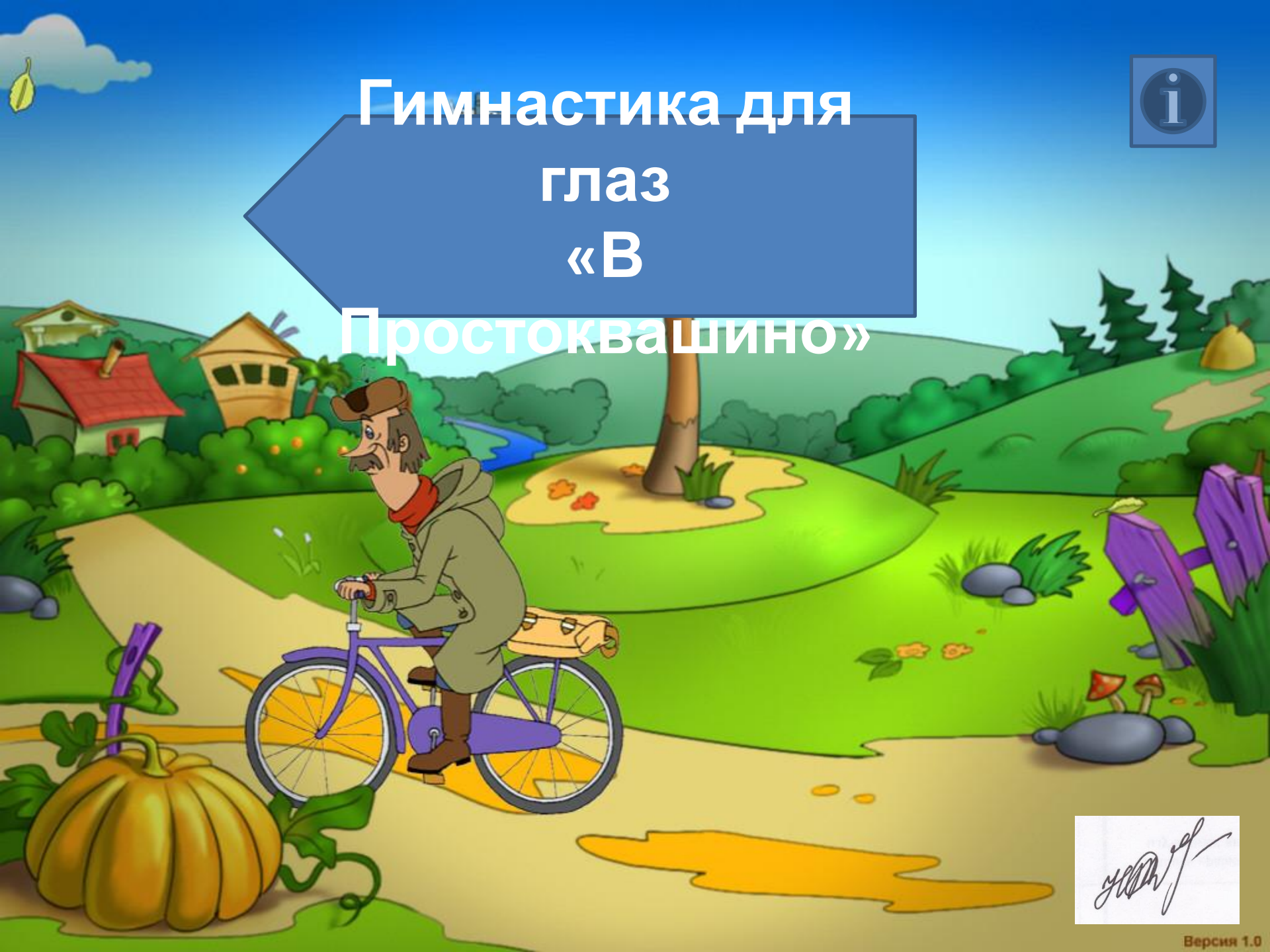

Версия 1.0

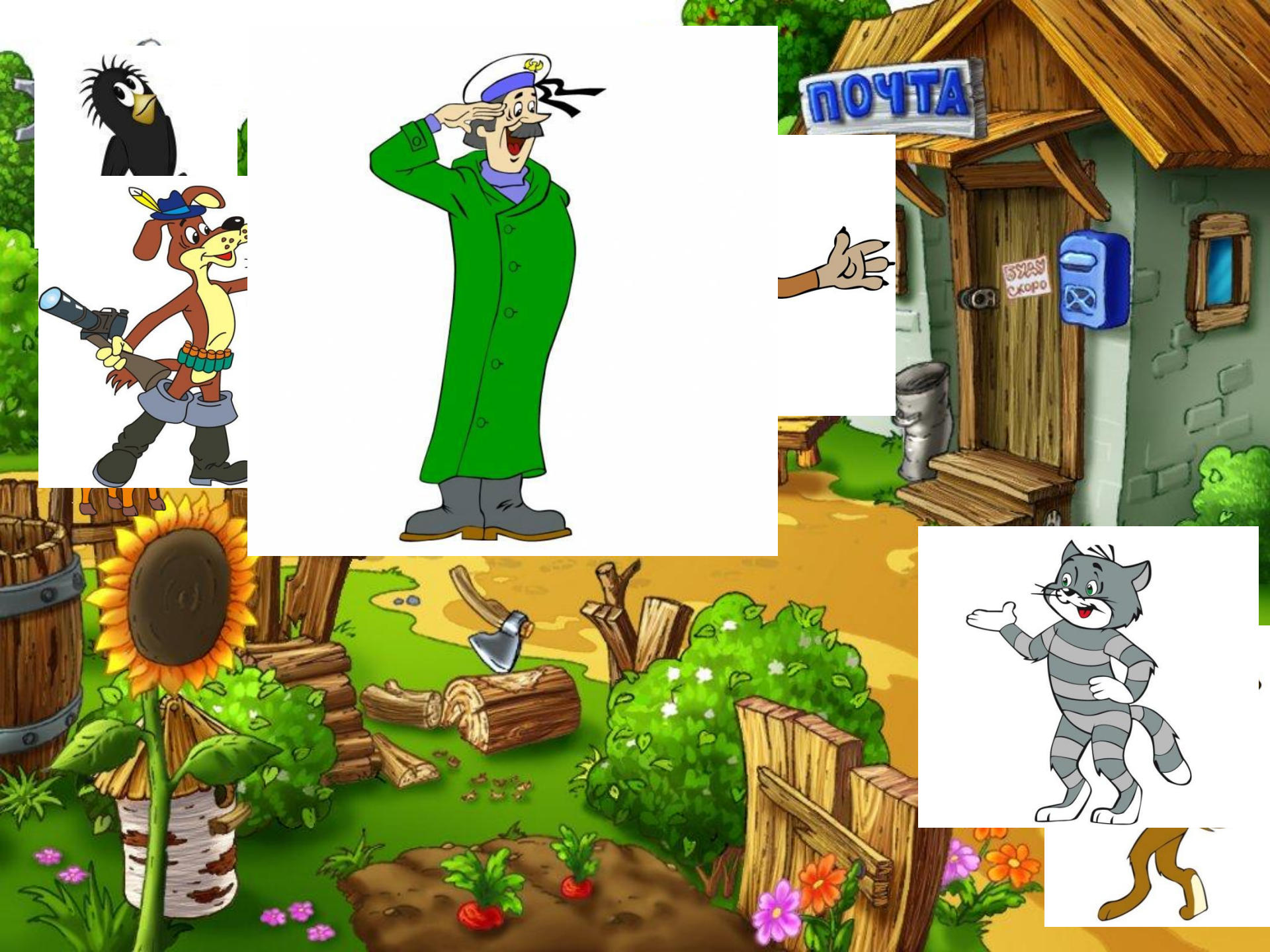
ПОЧТА
БУДУ СКОРО

36+2 = 38

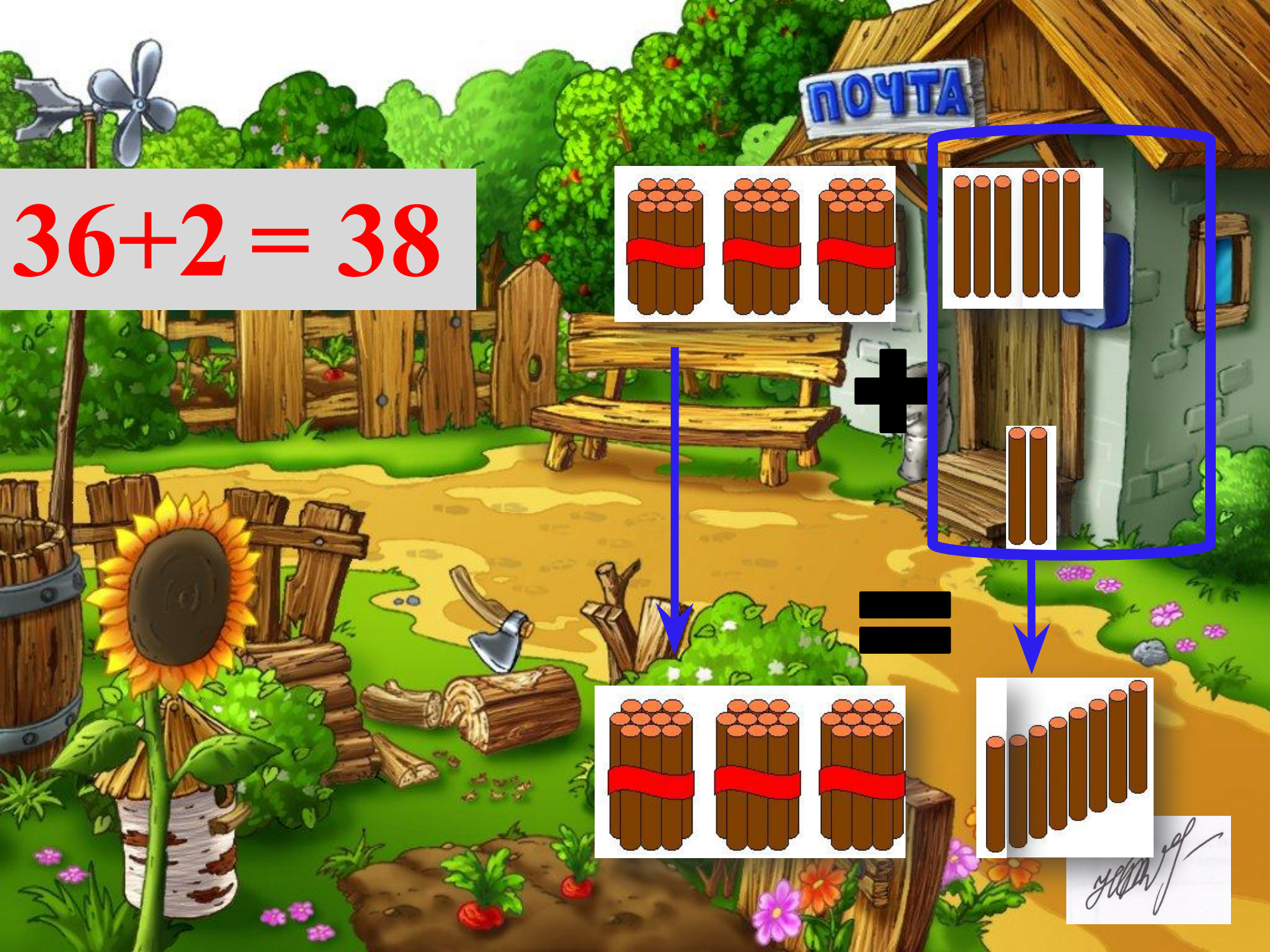

36+20 =56

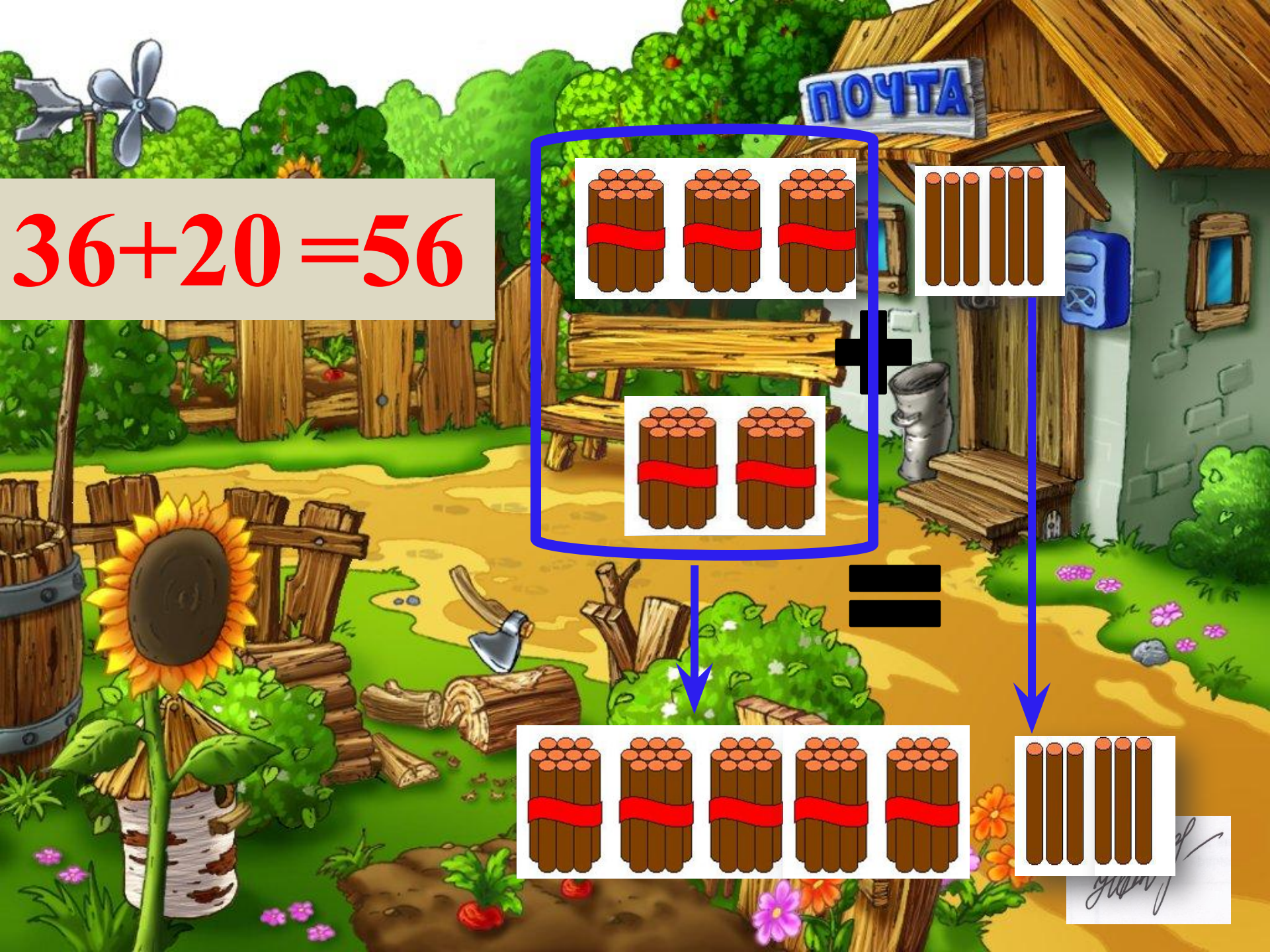

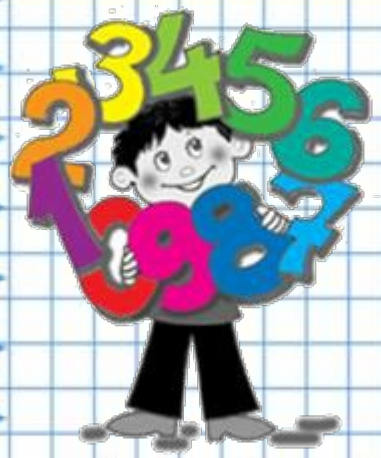

$$25 + 4 = 20 + 5 + 4 =$$

$$= 20 + (5 + 4) =$$

$$= 29$$

20 5

Ekaterina050466

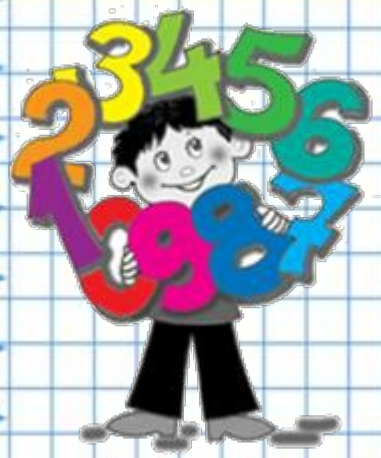

$$25 + 40 = 20 + 5 + 40 =$$

20 5

$$= (20 + 40) + 5 =$$

$$= 65$$

Ekaterina050466

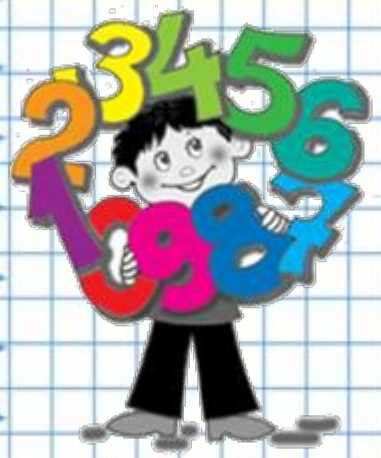

19	49	63	77
86	54	95	93

Ekaterina050466

На двери висит замок

Кто его открыть бы смог? (соединяют пальцы в замок)

Потянули… (дети тянут руки в разные стороны)

Покрутили… (выполняют волнообразные движения кистями рук)

Постучали… (стучат одной ладошкой о другую)

И открыли! (пальцы расцепились)

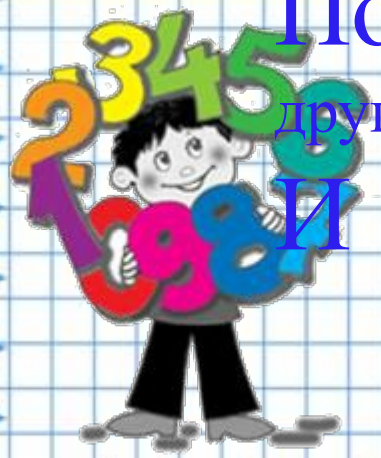

Ekaterina050466

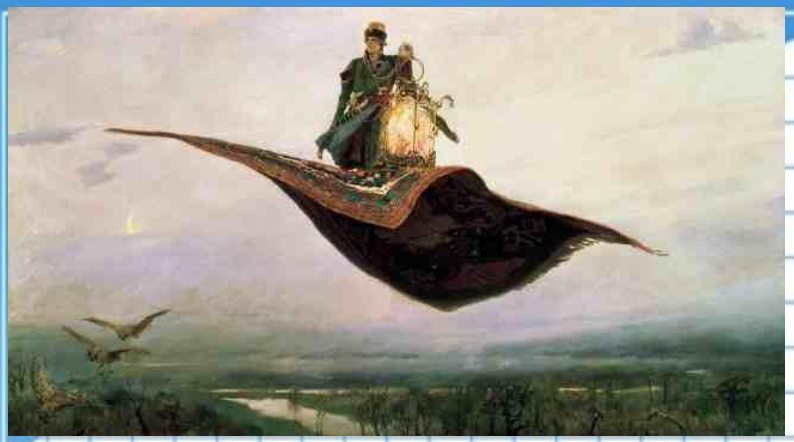

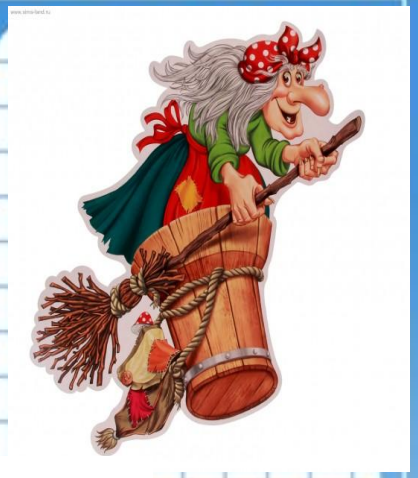

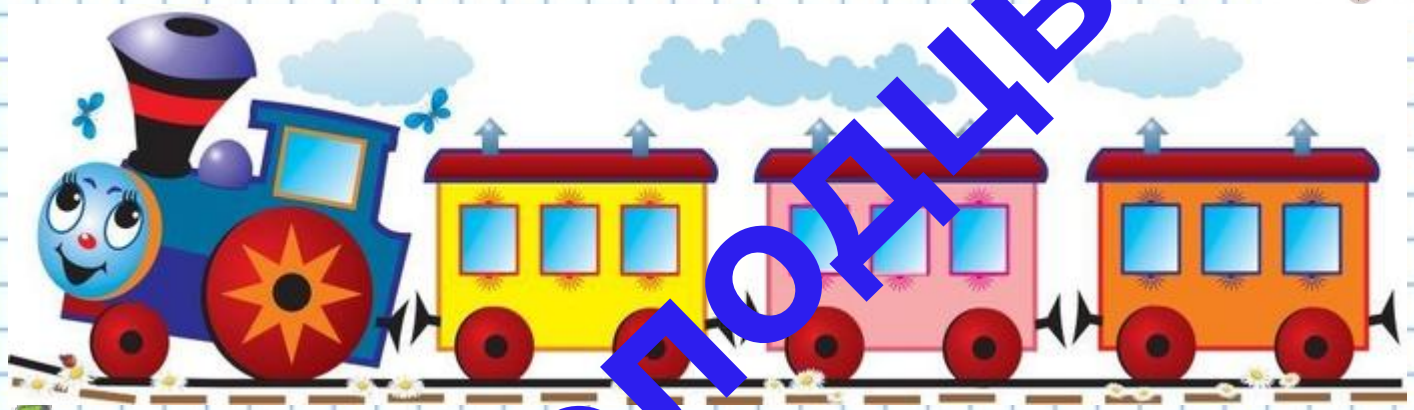

Молодцы!

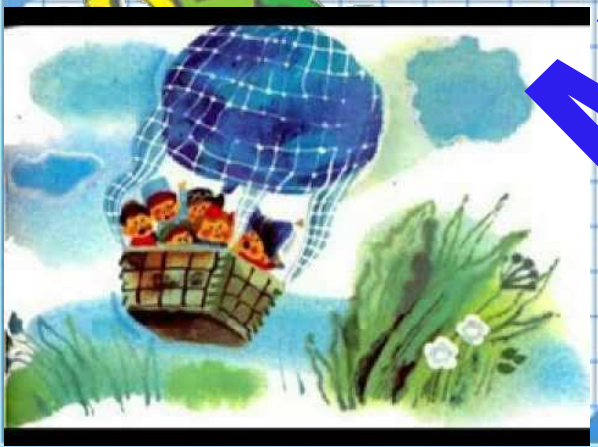

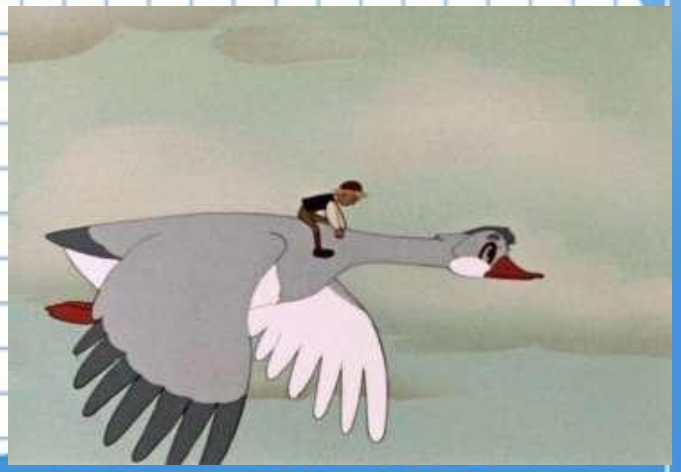

Ekaterina050466