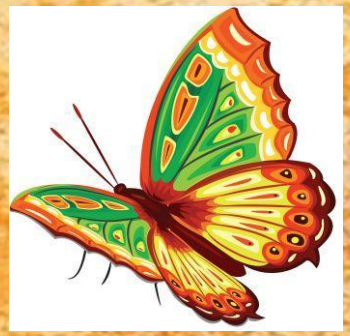

Впр5.04.17.
математика

Это Катя!
Ура!

14. На каждом этаже дома, где живёт мой дядя по 4 квартиры. Мой дядя живёт в квартире № 23. На каком этаже живёт мой дядя?

13. **Каждую минуту от бревна отпиливают метровый кусок. Во сколько минут распилят на такие куски бревно длиной 6 метров?**

12. В зоопарке живут крокодилы и страусы. В сумме у них 40 голов и 94 ноги. Сколько в зоопарке крокодилов и сколько страусов?

11. Сколько четырёхместных лодок понадобится, чтобы перевезти одновременно 18 человек?

10. Какой кубик подходит этой развертке?

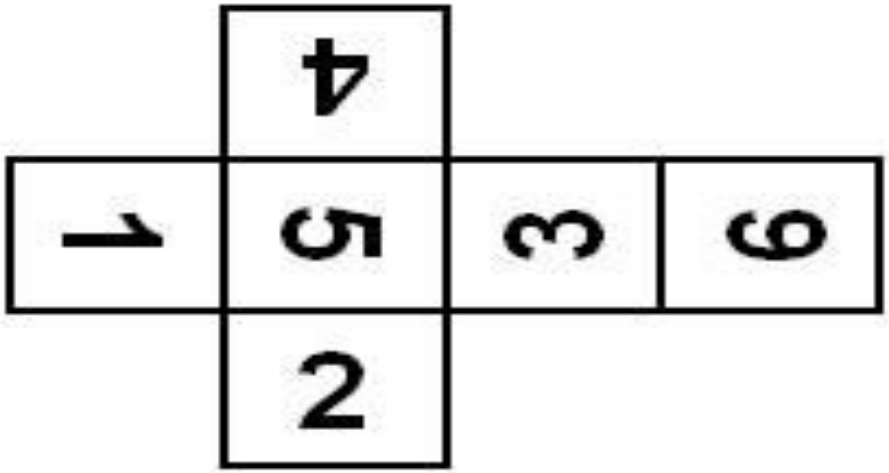

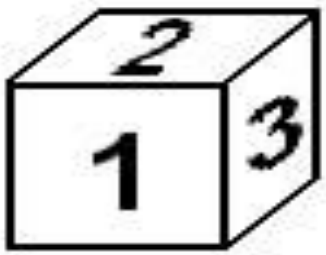

А

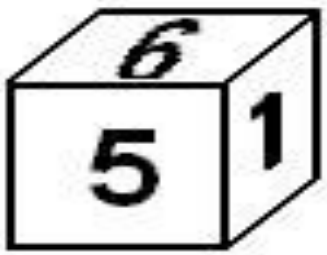

Б

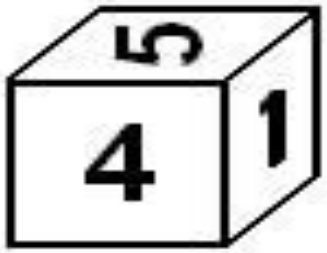

В

9.

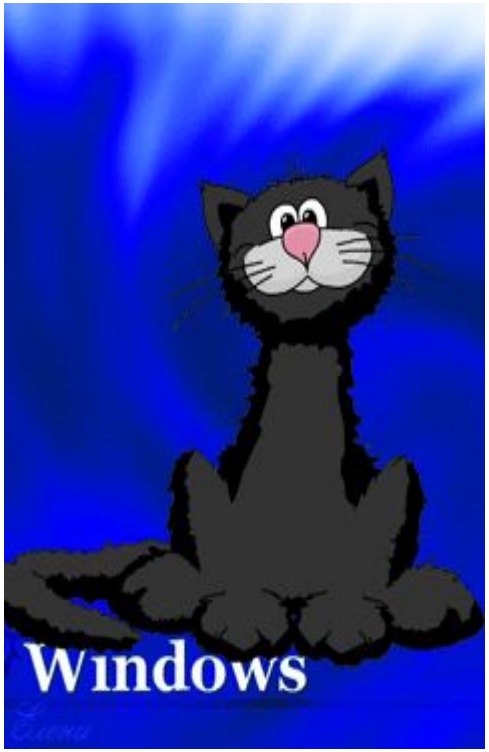

Масса девяти ящиков с абрикосами равна 324 кг. Масса пустого ящика – 3 кг. Чему равна масса абрикосов в одном ящике?

8. Автобус в 12.00 отъехал от автостанции. От одной остановки до другой он доезжает за 15 минут. На остановках он стоит по 5 минут. Во сколько он прибудет на пятую остановку?

7. Найди значение выражения

$$15015:3 - 240x4$$

6.1)В каком селе в феврале месяце было наименьшее количество крупных снегопадов?

2)В каком месяце в селе Волжское было наибольшее количество снегопадов?

село	**декабрь**	**январь**	**февраль**
Боровское	**5**	**9**	**10**
Волжское	**7**	**5**	**6**
Западное	**4**	**7**	**4**
Кировское	**8**	**4**	**7**
Красное	**3**	**10**	**9**

5.

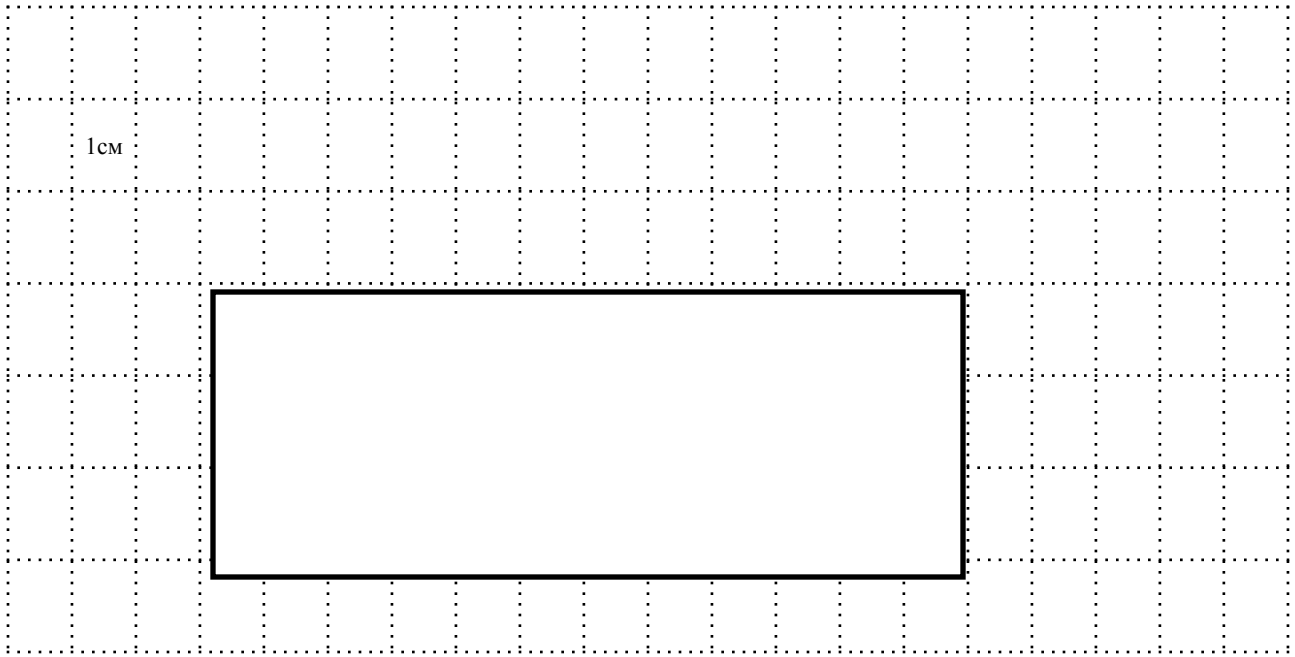

Найди площадь этого прямоугольника, если сторона клетки - 1 см.

Проведи прямые линии так, чтобы этот прямоугольник оказался разбит на два квадрата и ещё один прямоугольник.

4. Для изготовления пирогов потребовалось 3 кг 450 г муки. Сколько надо отсыпать муки из мешка весом 5 кг, чтобы получить необходимое количество муки для пирогов?

3. Найди значения выражений

9+6 x (23+7)

64: (26-18)x12

2. Найди значение выражения

54 – 39

Полина, привет!!!

1.

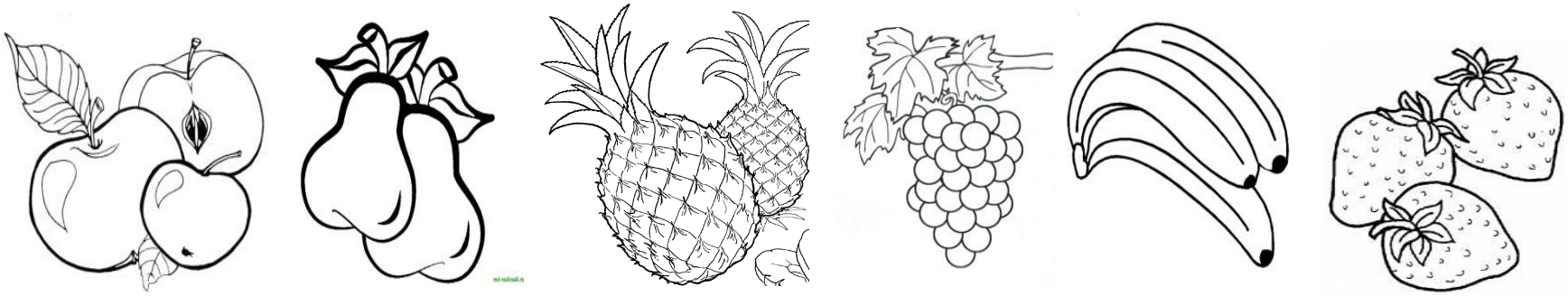

сколько рублей надо заплатить за покупку, состоящую из двух килограммов клубники, одного килограмма винограда и четырех килограммов яблок.

Яблоки 63р.

Виноград 239р.

Груши 87р.

Бананы 58р.

Ананасы 193р.

Клубника 154р.