Геометрические фигуры

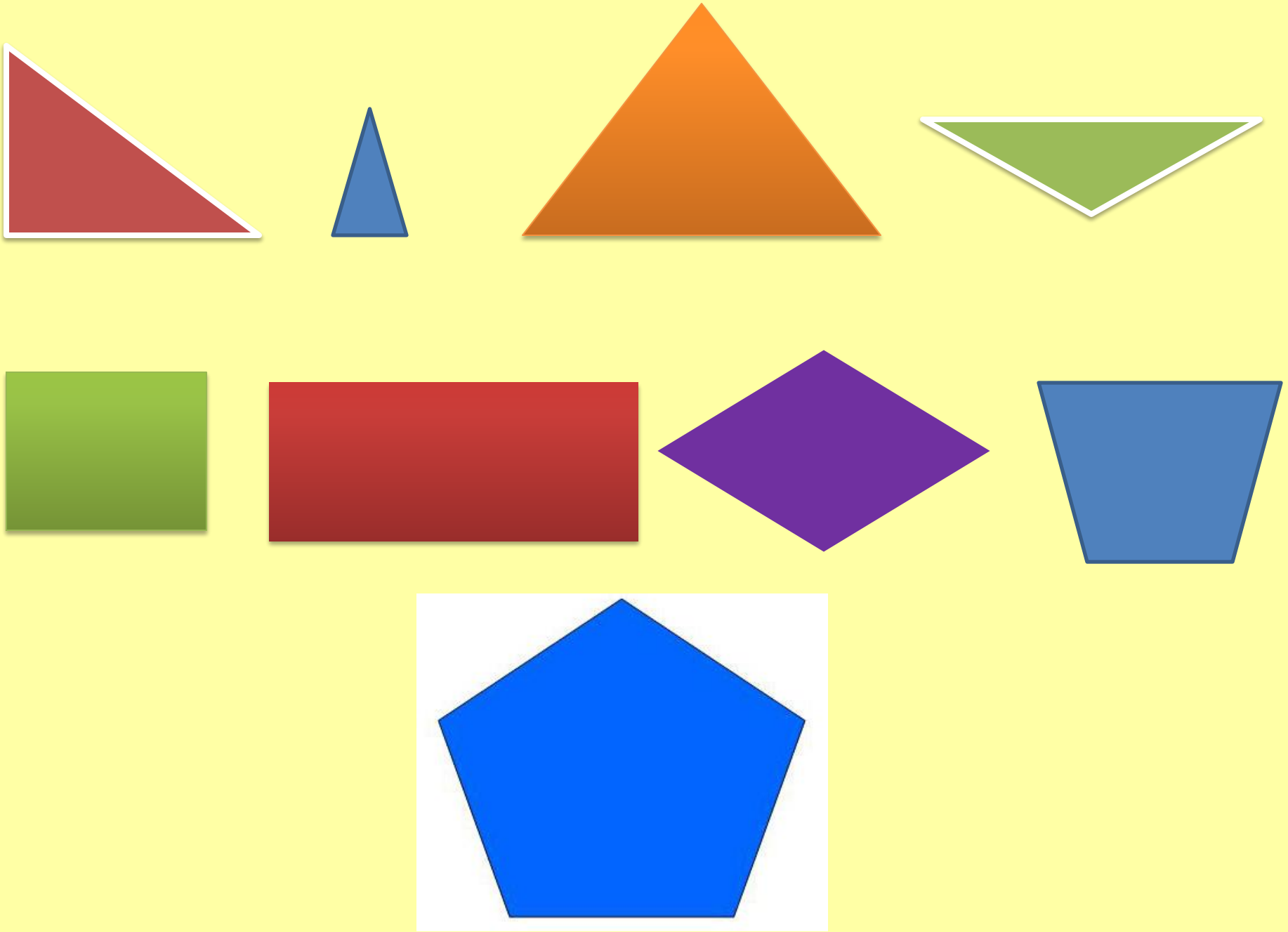

ПРЯМОУГОЛЬНИК

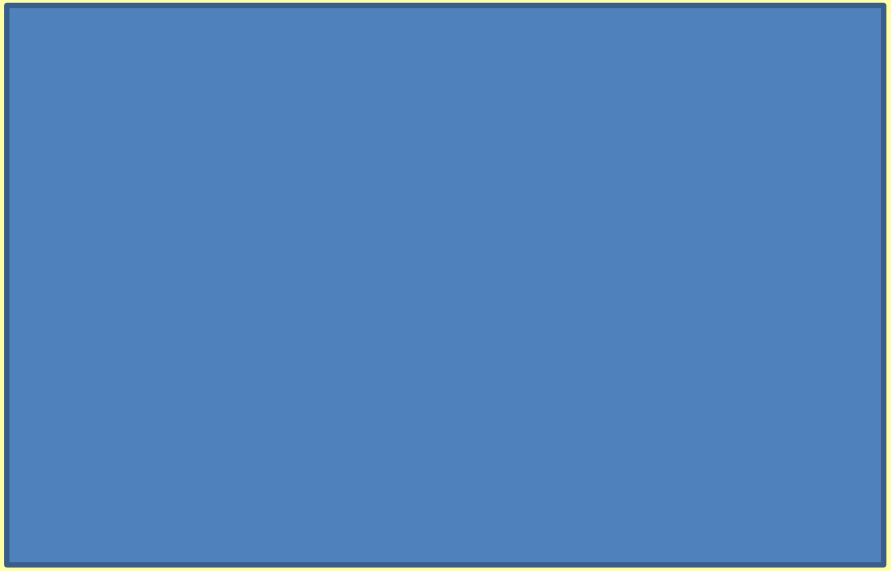

Обведи кирпич мелком
На асфальте целиком,
И получится фигура –
Ты, конечно, с ней
знаком.

ТРЕУГОЛЬНИК

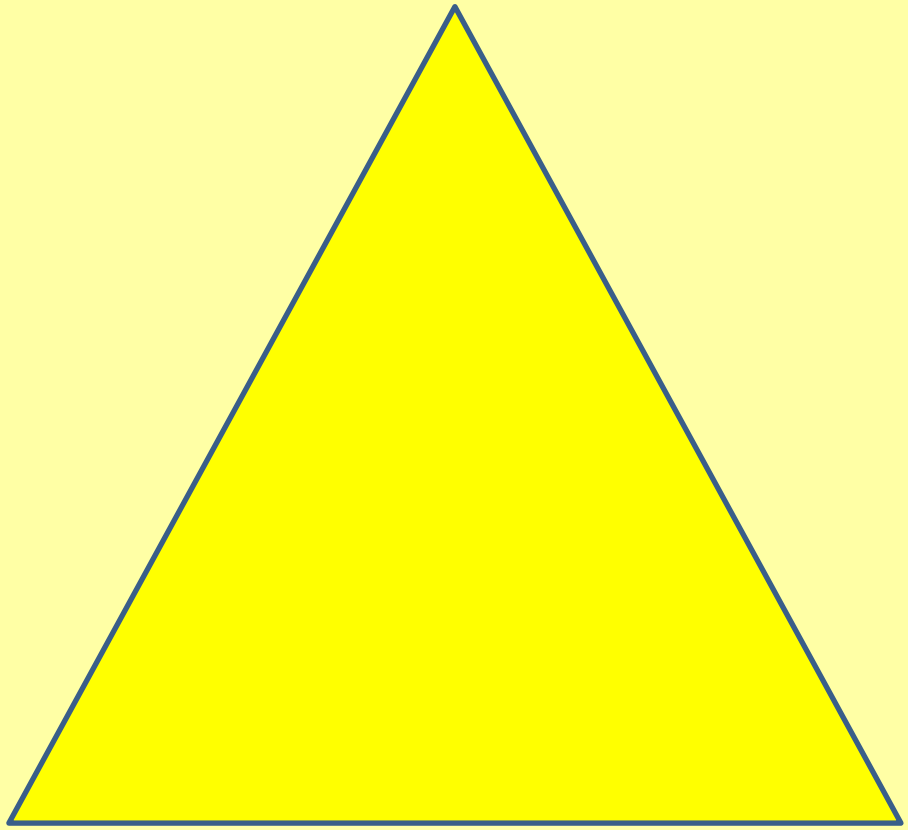

Три вершины тут видны,
Три угла, три стороны, -
Ну, пожалуй, и довольно! -
Что ты видишь? - ...

КРУГ

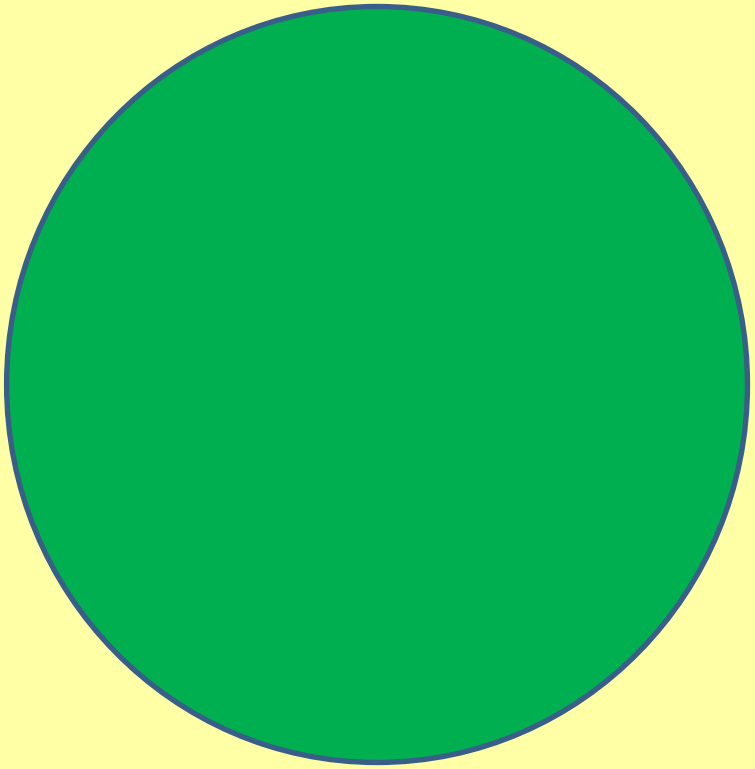

Нет углов у меня,
И похож на блюдце я,
На тарелку и на крышку,
На кольцо, на колесо.
Кто же я такой, друзья?

КВАДРАТ

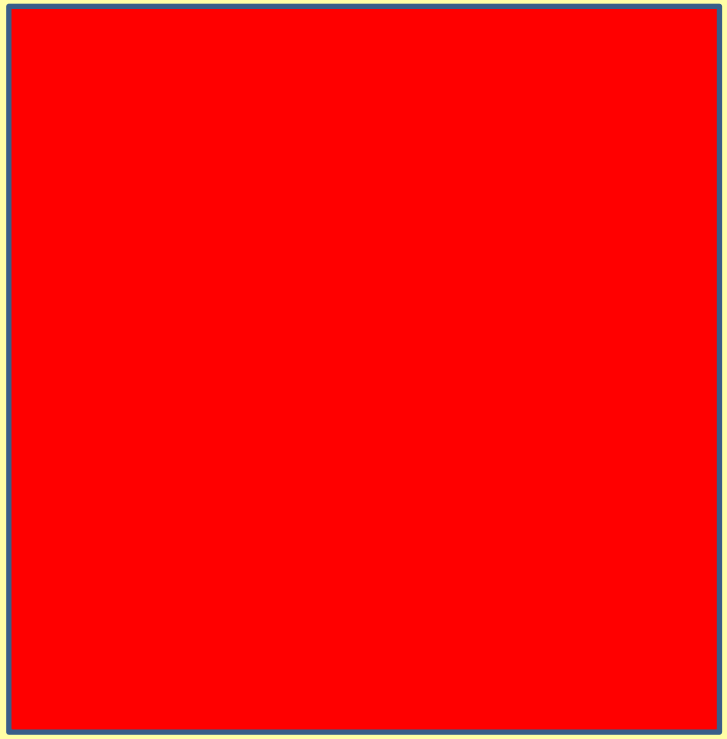

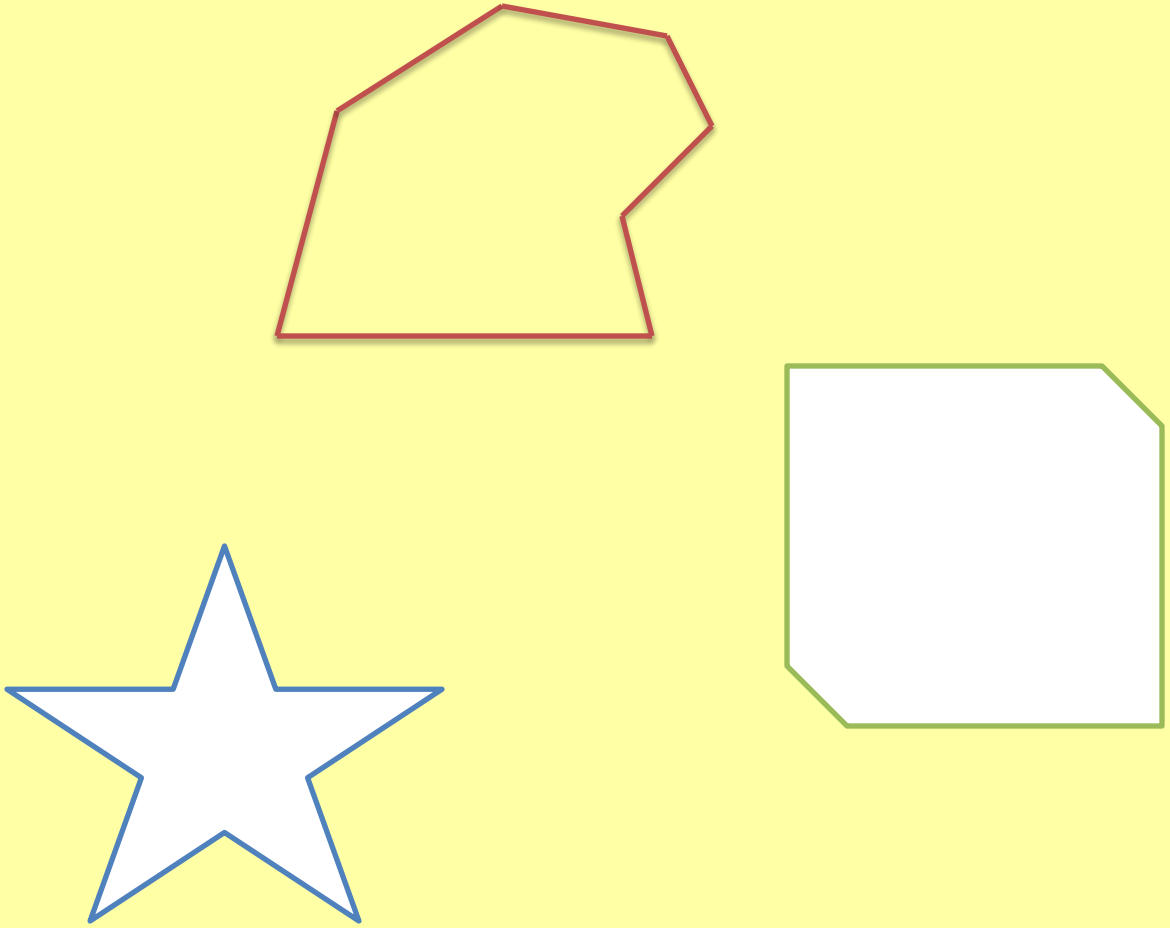

Не овал я и не круг,

Треугольнику я друг,

Прямоугольнику я брат,

Ведь зовут меня...

Круг. Многоугольник

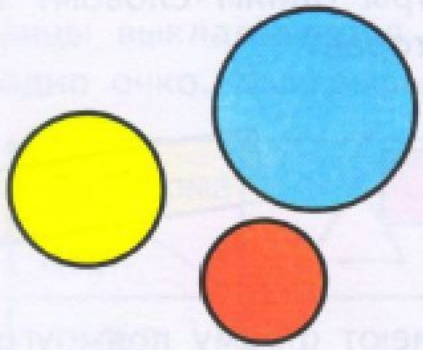

Это круги.
Они могут катиться.

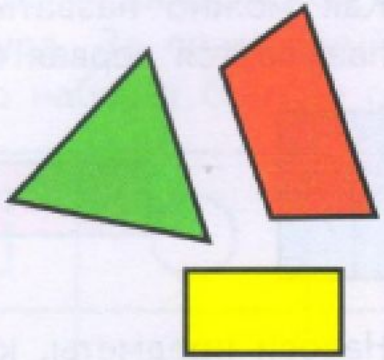

Это многоугольники.
Они не могут катиться.

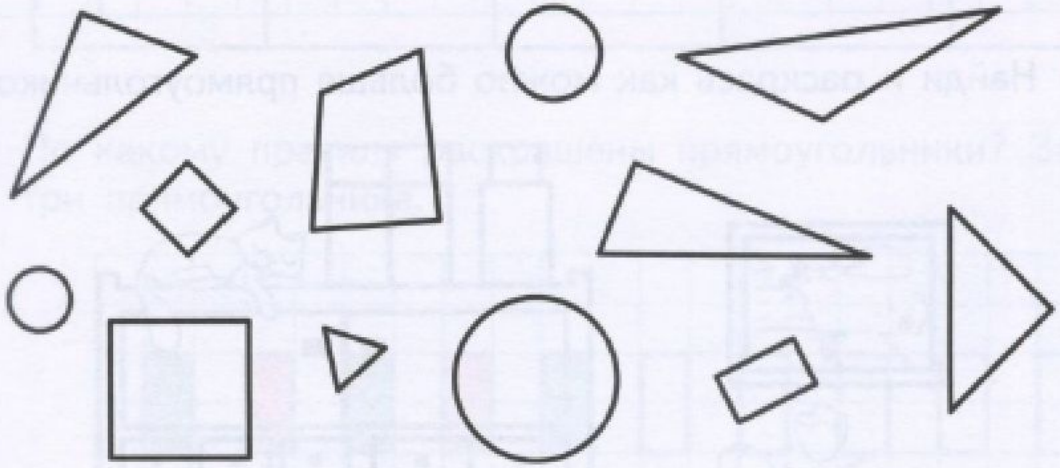

Раскрась все треугольники жёлтым цветом, все четырёхугольники — красным, а все круги — синим. Каких фигур больше: кругов или треугольников?

Прямоугольник. Квадрат

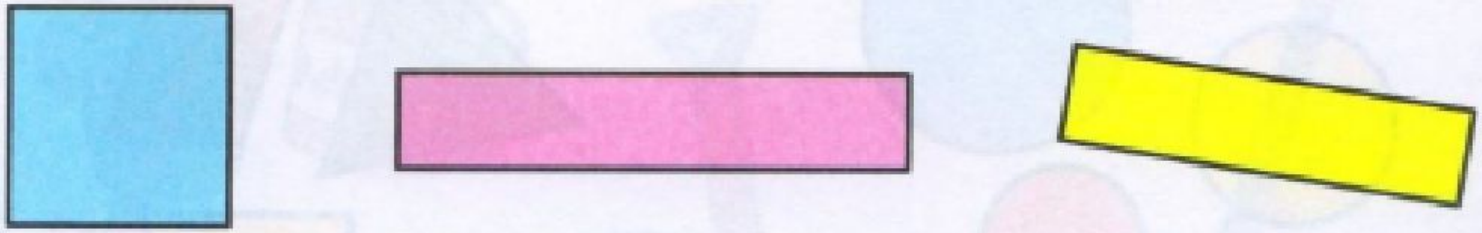

Как можно назвать эти фигуры одним словом? Как называется первая фигура? вторая?

Назови предметы, которые имеют форму прямоугольника.

Дорисуй пропущенные фигуры.

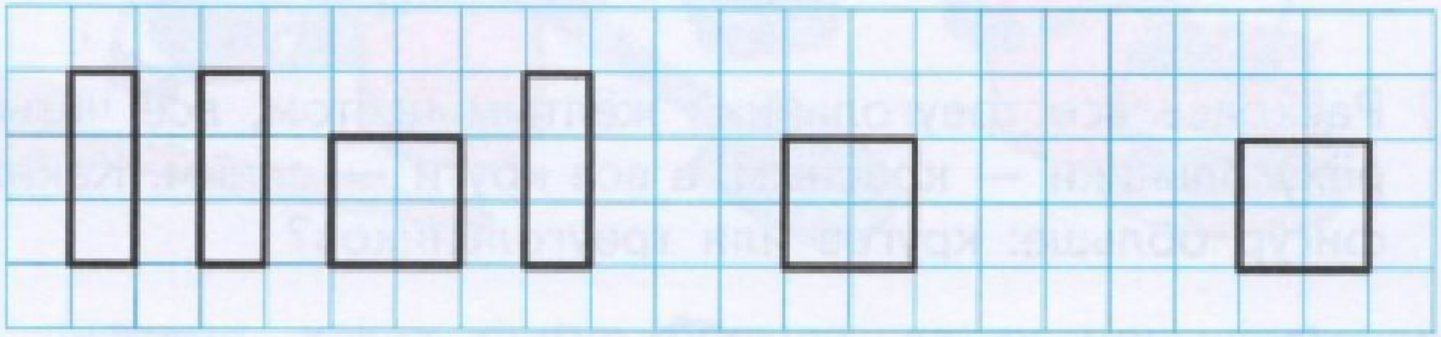

Найди и раскрась как можно больше прямоугольников.

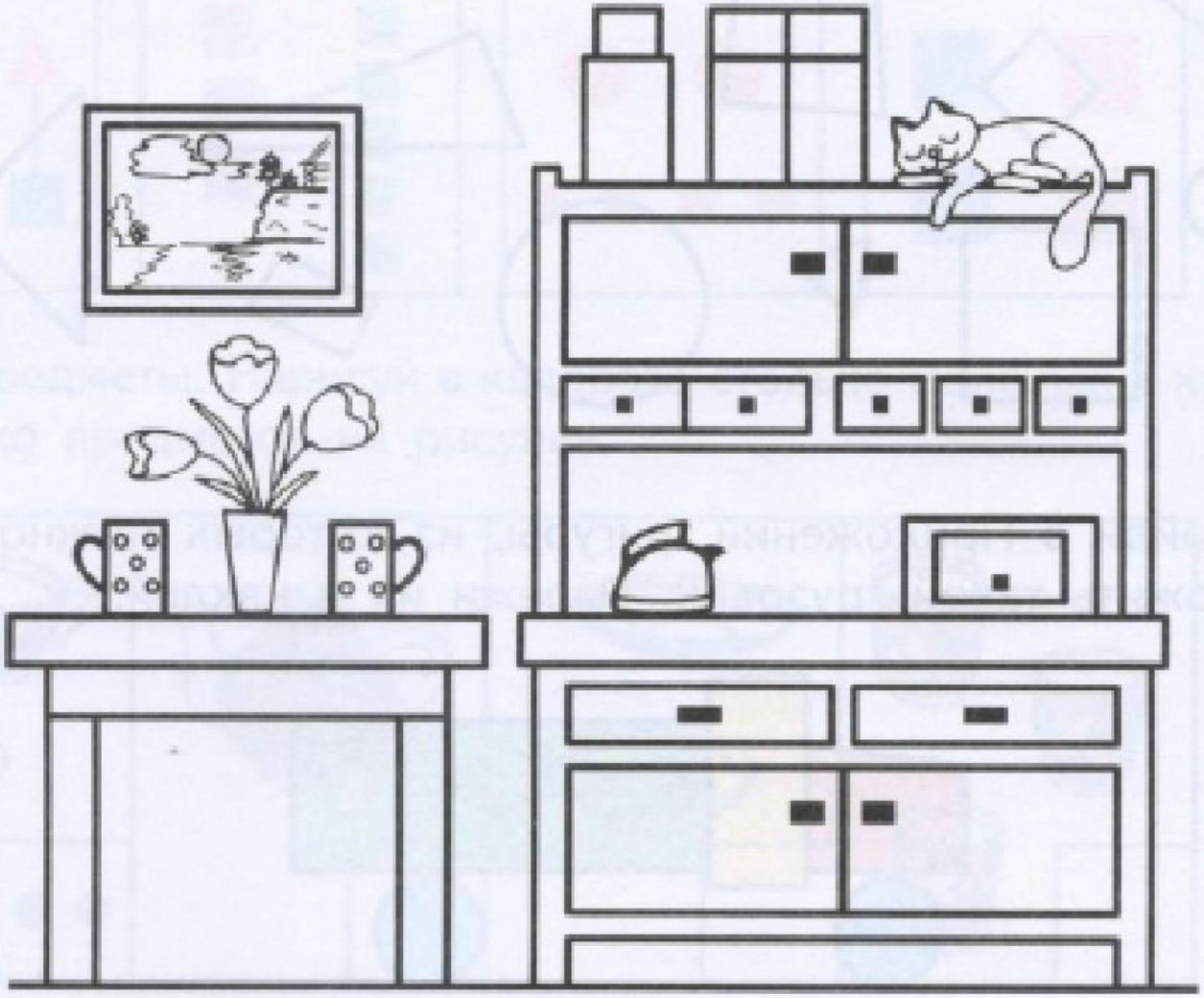

Игра «Положи в свободную клетку нужную фигуру».
Играют двое. У каждого набор фигур, вырезанных из Приложения. Ходы делают поочерёдно. На каждый ход в клетку таблицы выкладывается одна фигура. За правильный ход даётся одно очко. Выигрывает тот, кто наберёт больше очков.

Форма / Цвет	△	□	○	▭

По какому правилу раскрашены прямоугольники? Закрась ещё три прямоугольника.

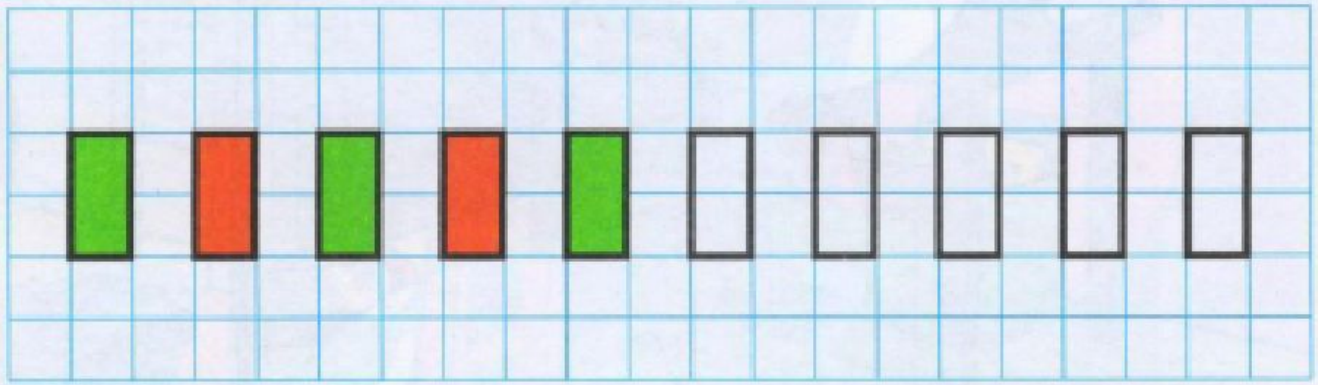

Продолжи каждый ряд точек до конца строки.

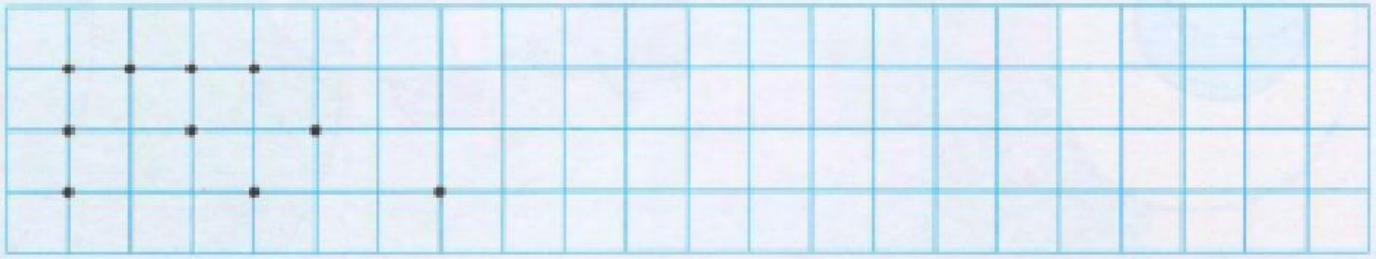