Урок математики

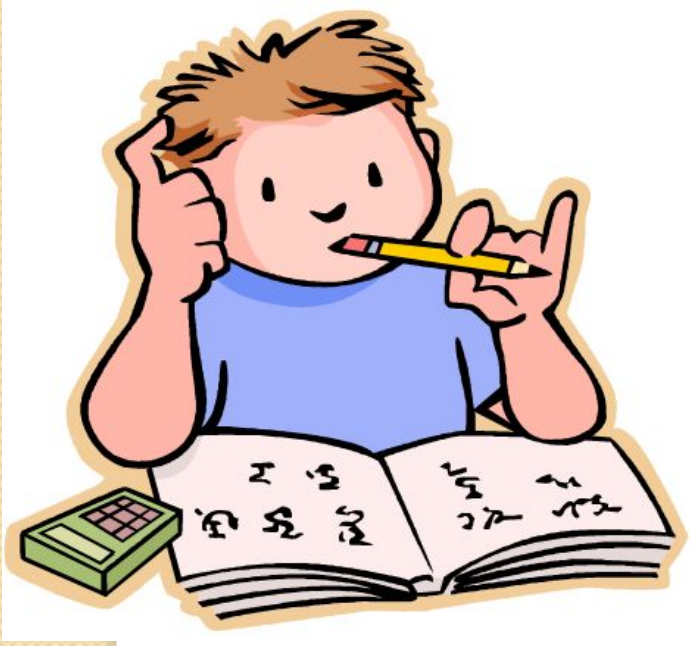

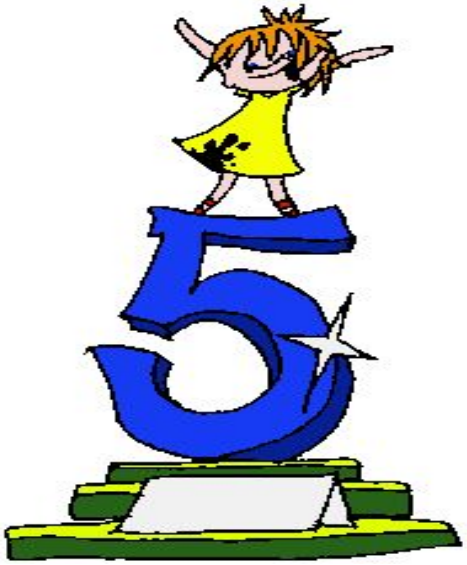

Проверка домашнего задания

Решение уравнений

X – 549 = 308

X = 549 + 308

X = 857

857 – 549 = 308

308 = 308

X + 72 = 215

X = 215 - 72

X = 143

143 + 72 = 215

215 = 215

Тема ?

1)

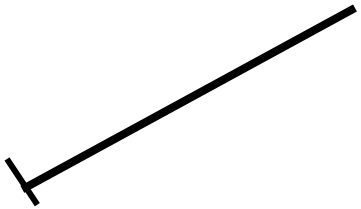

2)

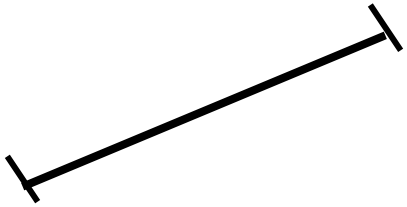

3)

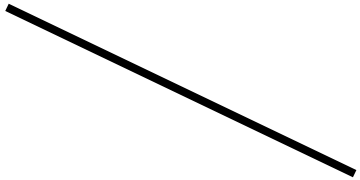

4)

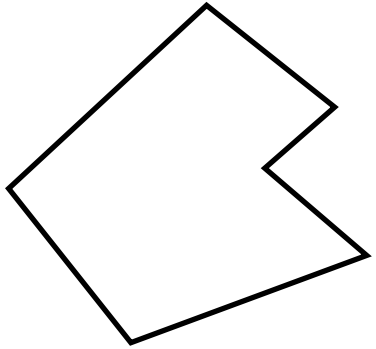

Тема

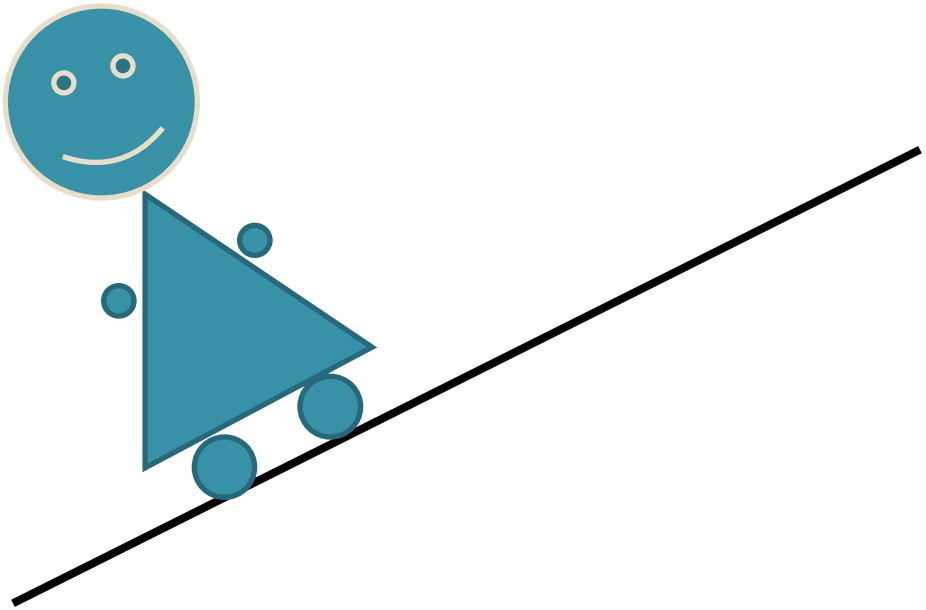

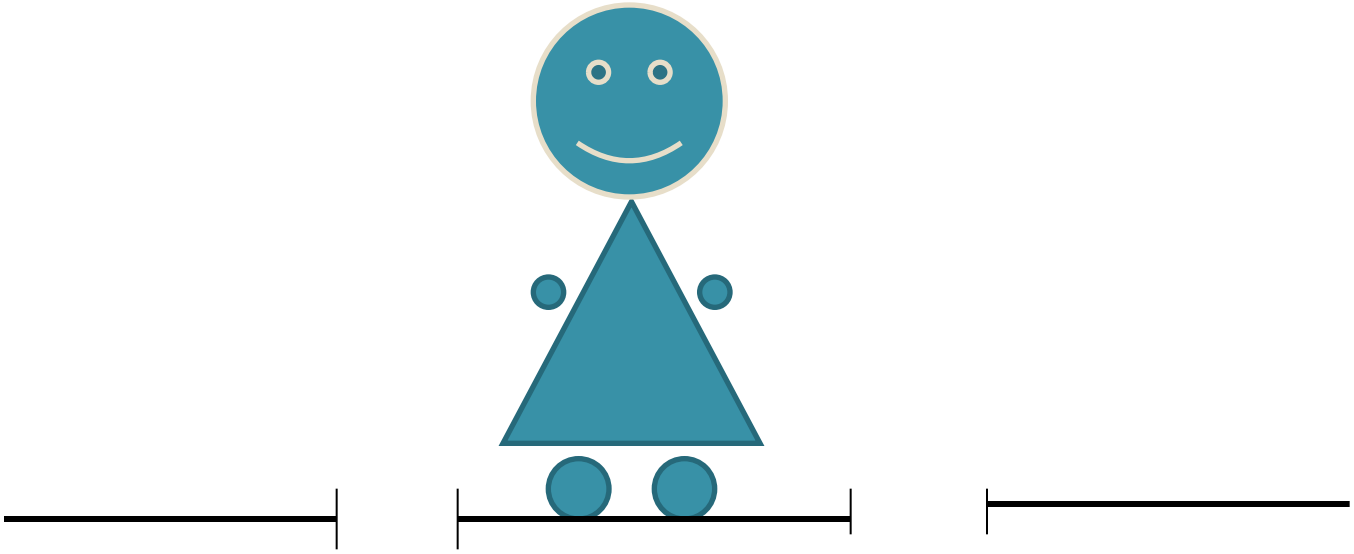

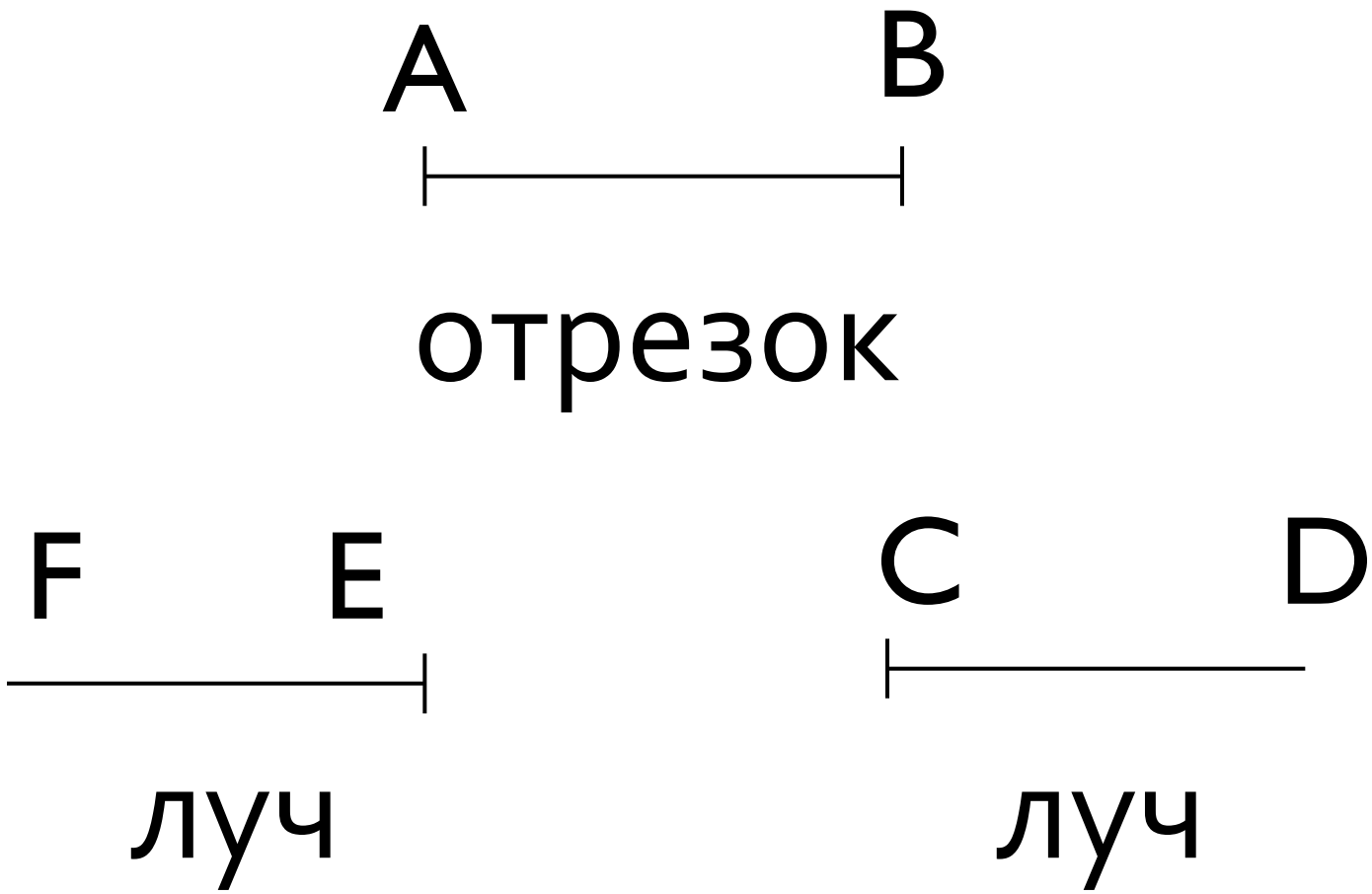

- Прямая.
- Луч.
- Отрезок.

Цели ?

- учить
- повторять
- решать
- развивать

A
B
отрезок
F
E
луч
C
D
луч

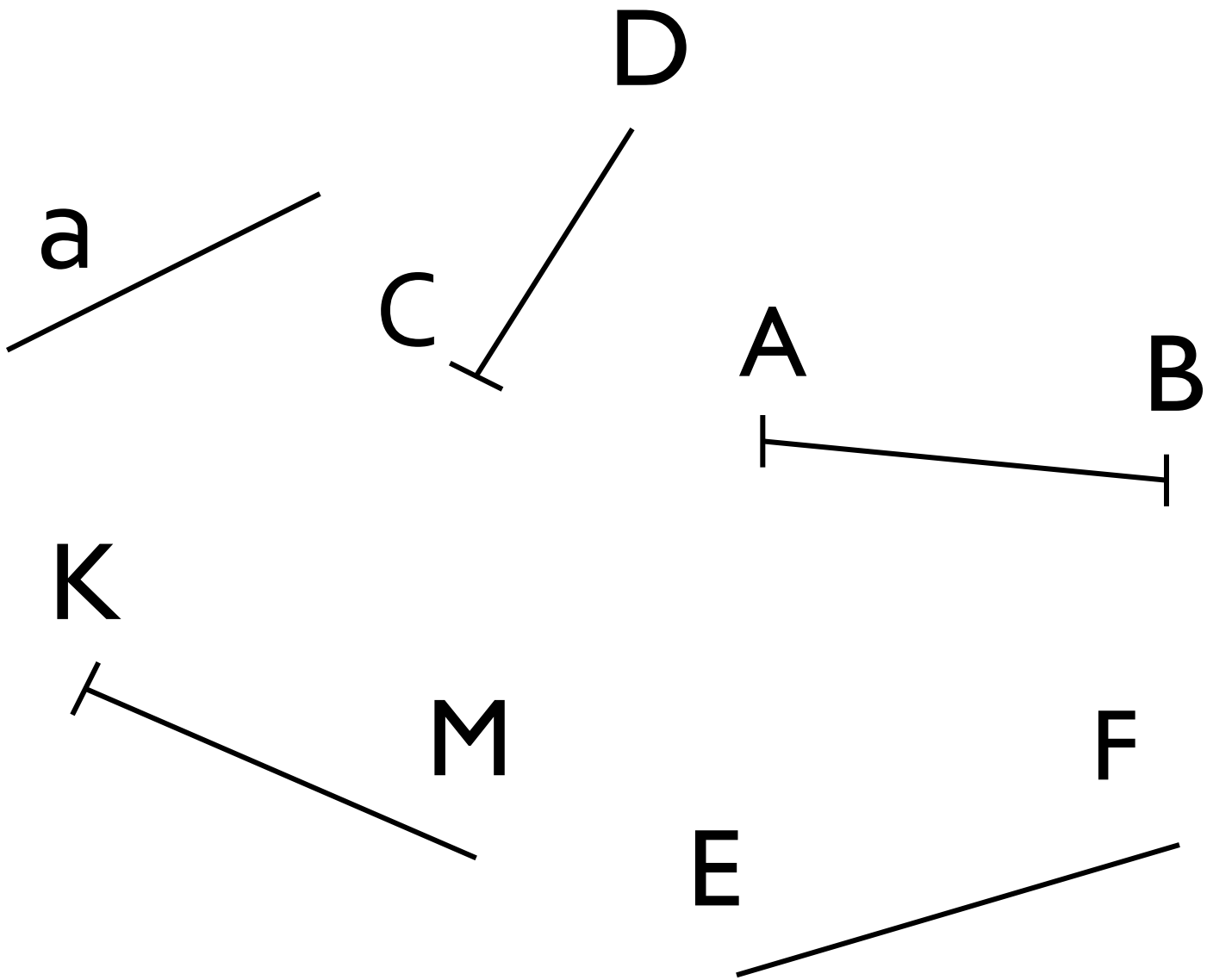
D
a
C
A
B
K
M
F
E

Самостоятельная работа

1)

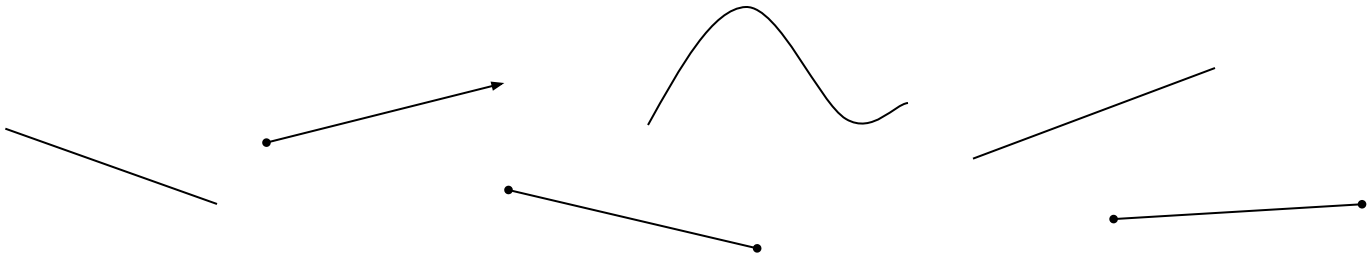

Обведи с помощью линейки на чертеже прямые линии красным карандашом, лучи – синим, а отрезки – зеленым.

2)

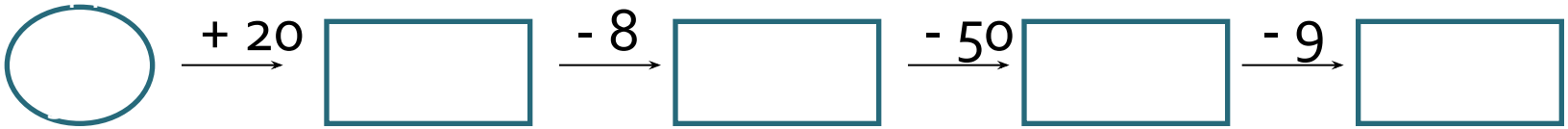

Выполни действия:

3)Начертать две прямые, если известно, что **AB** параллельна **CD**. Построить отрезок **EF** так, чтобы его концы лежали на прямых.