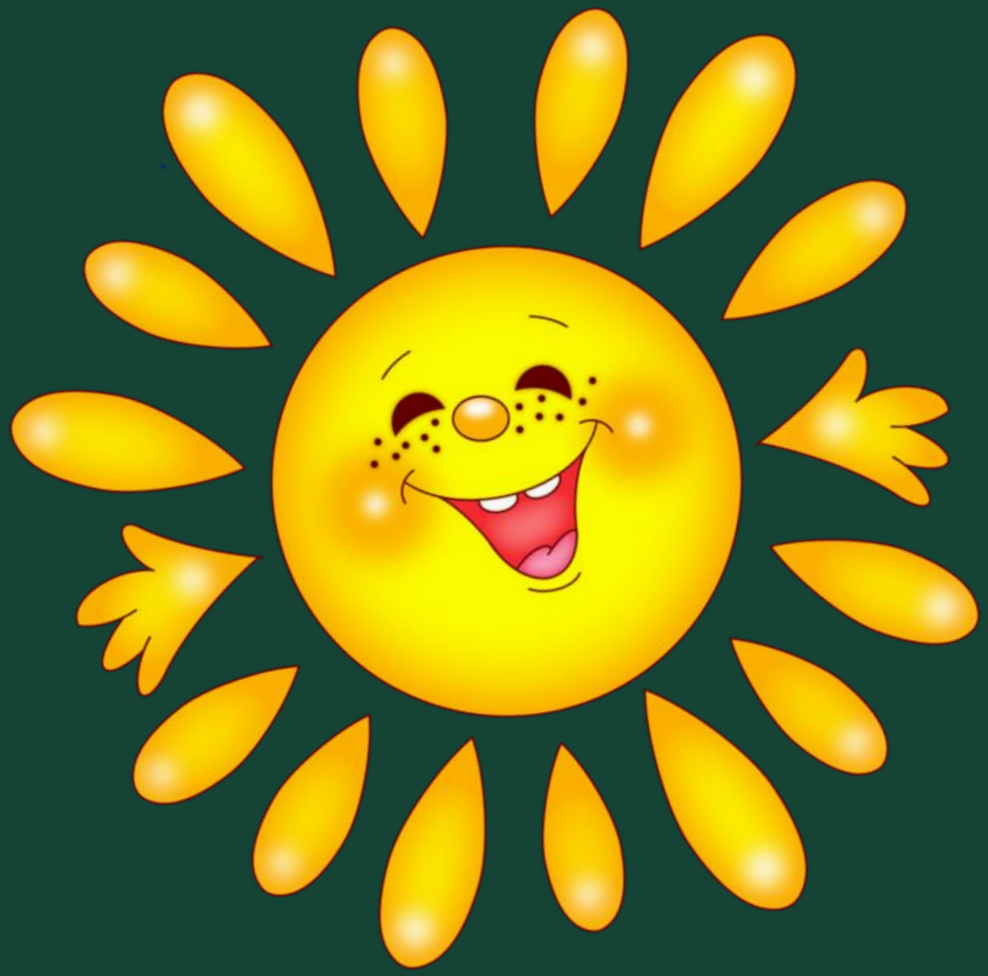

Брату 4 года, а сестра – на 2 года старше. Сколько лет сестре?

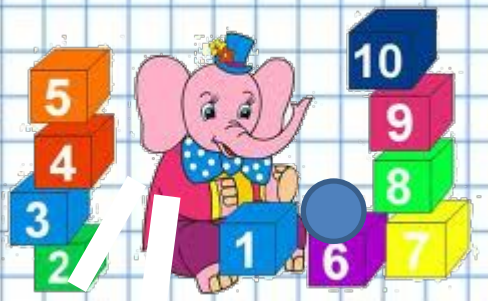

Ekaterina050466

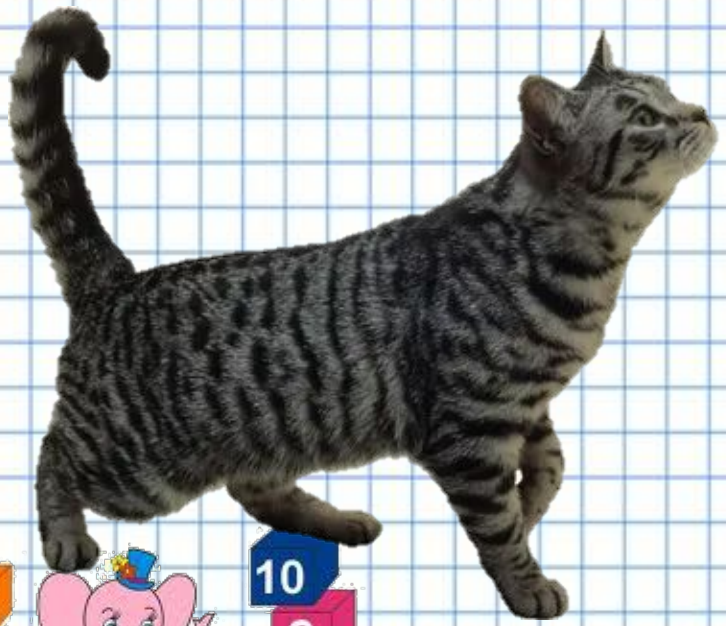

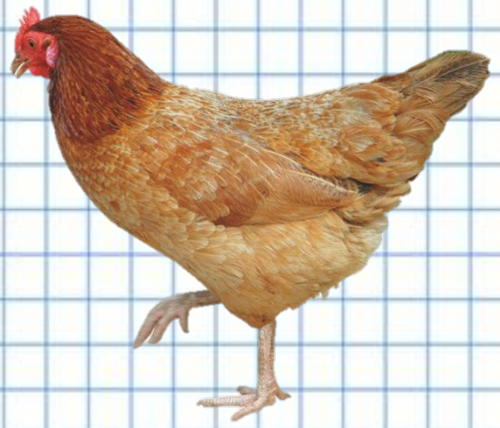

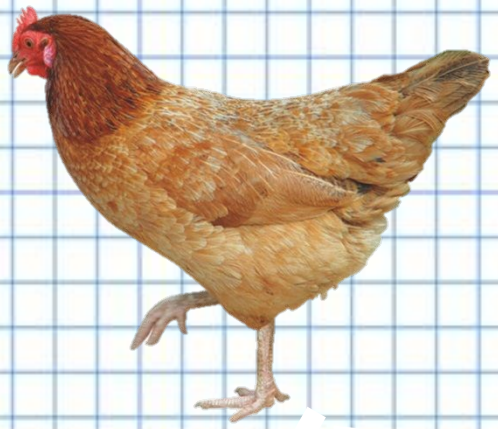

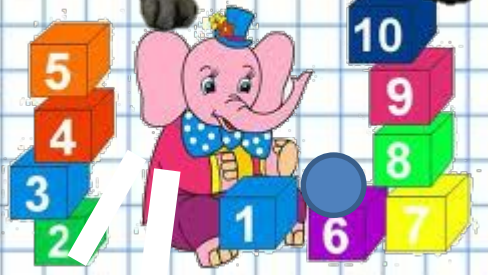

Во дворе гуляли 1 кошка и 2 курицы. Сколько всего лап у всех животных?

Ekaterina050466

На сколько клубники больше, чем яблок?

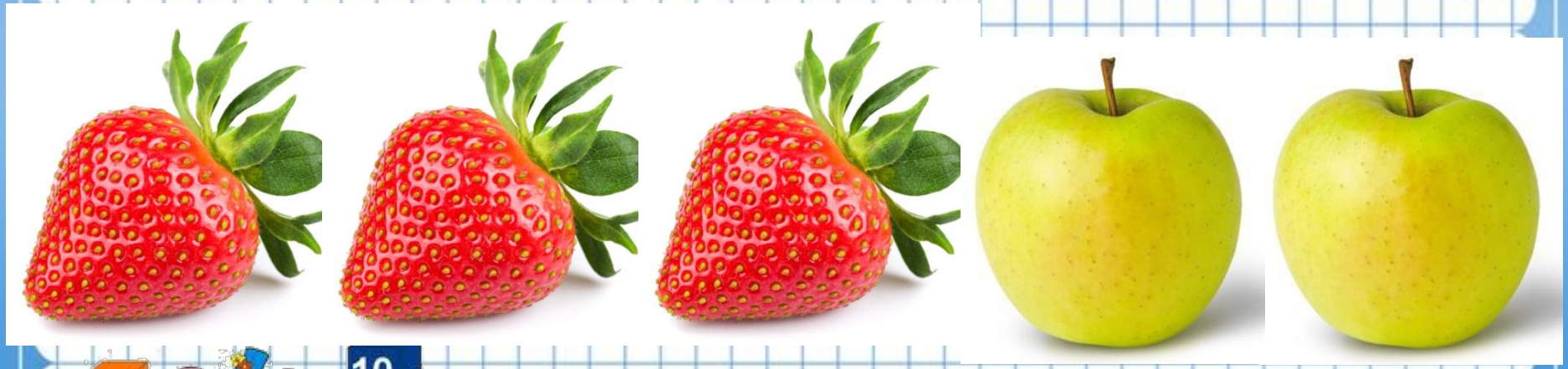

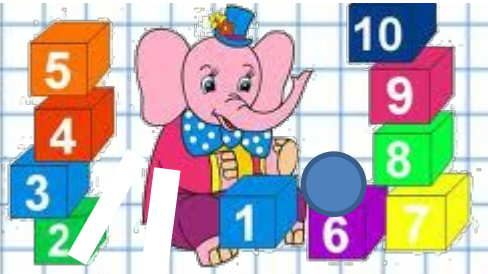

Ekaterina050466

Петух на одной ноге весит 3 кг. Сколько весит петух на двух ногах?

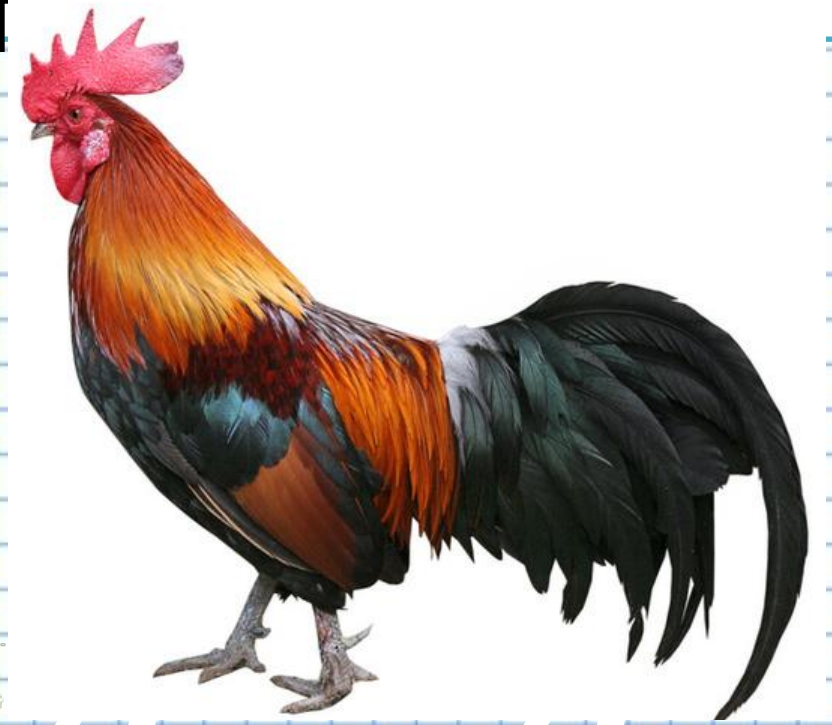

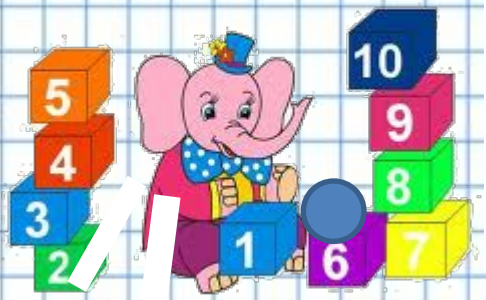

Ekaterina050466

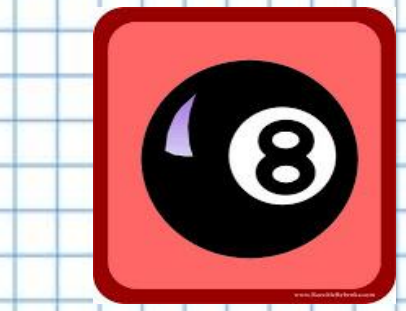

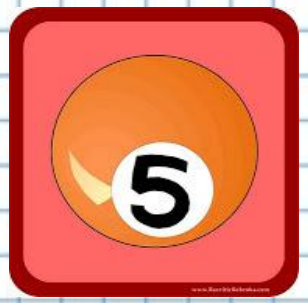

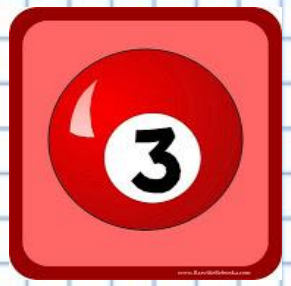

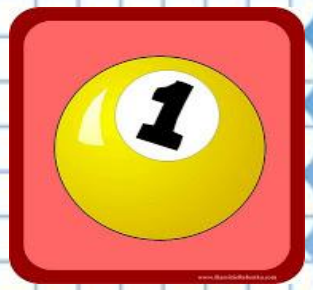

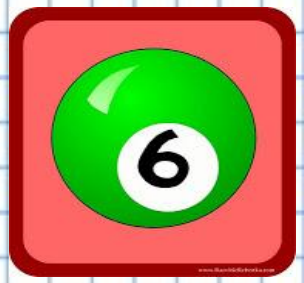

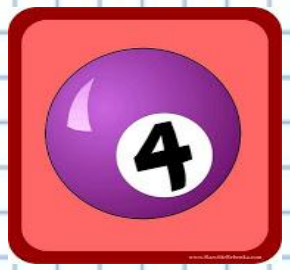

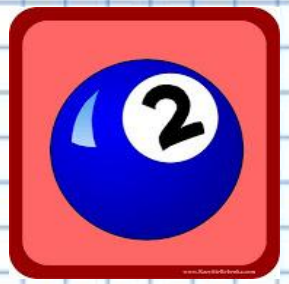

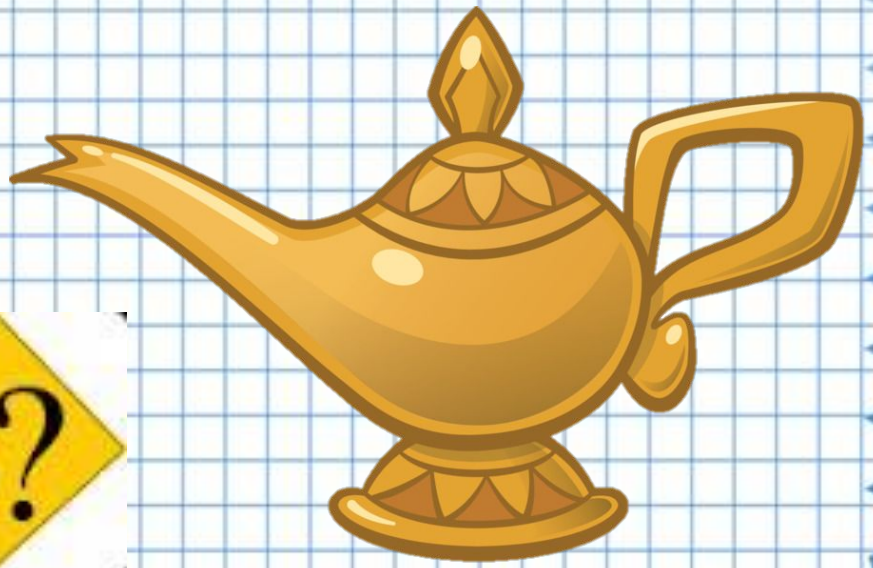

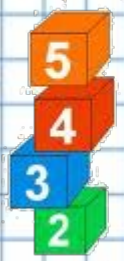

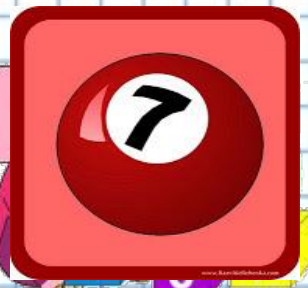

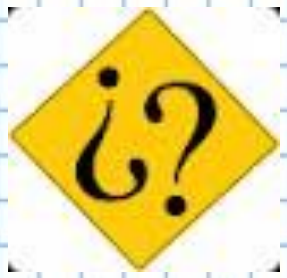

Ekaterina050466

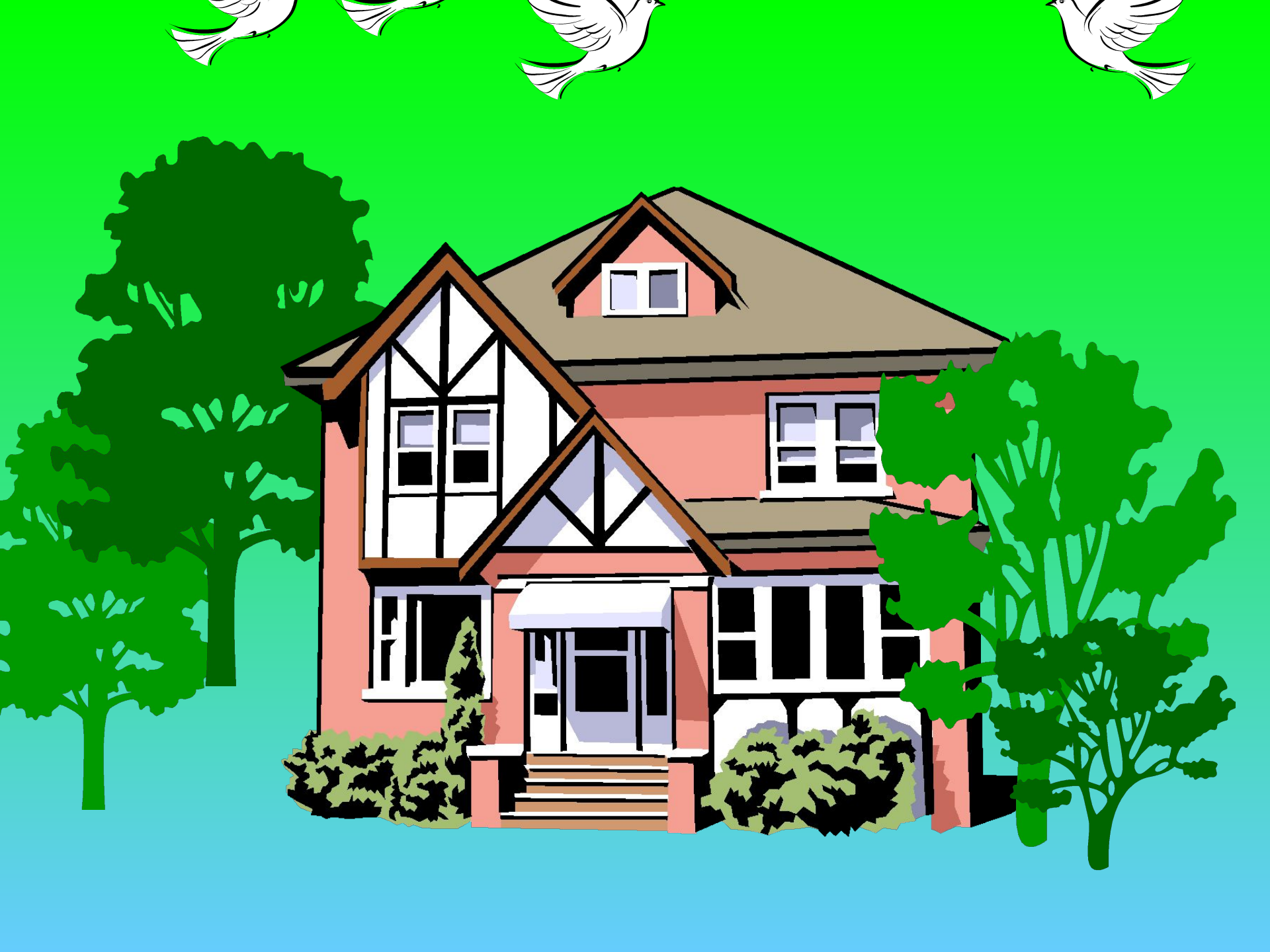

1 2 3 4 5 6 7 8

9

1 2 3 4 5 6 7 8 9

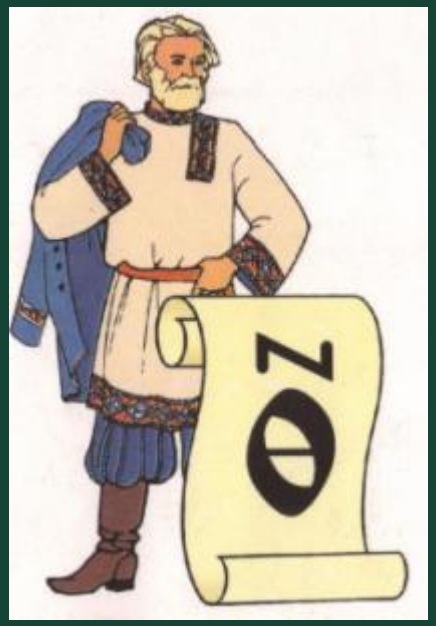

В Древней Руси

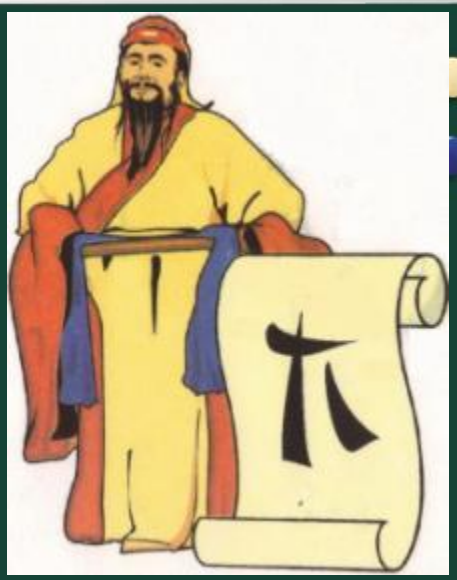

В Китае

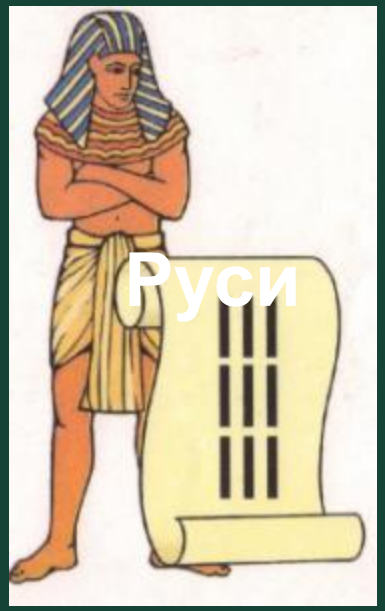

В Древнем Египте

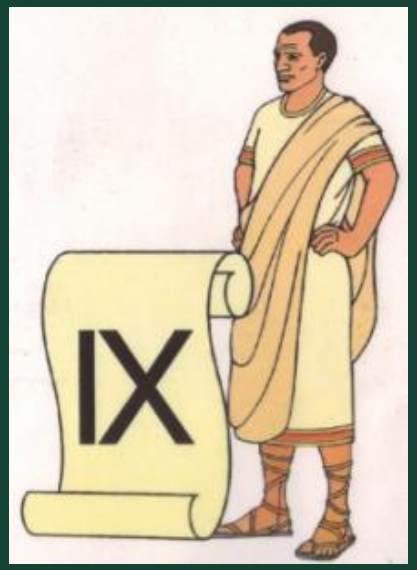

В Древнем Риме

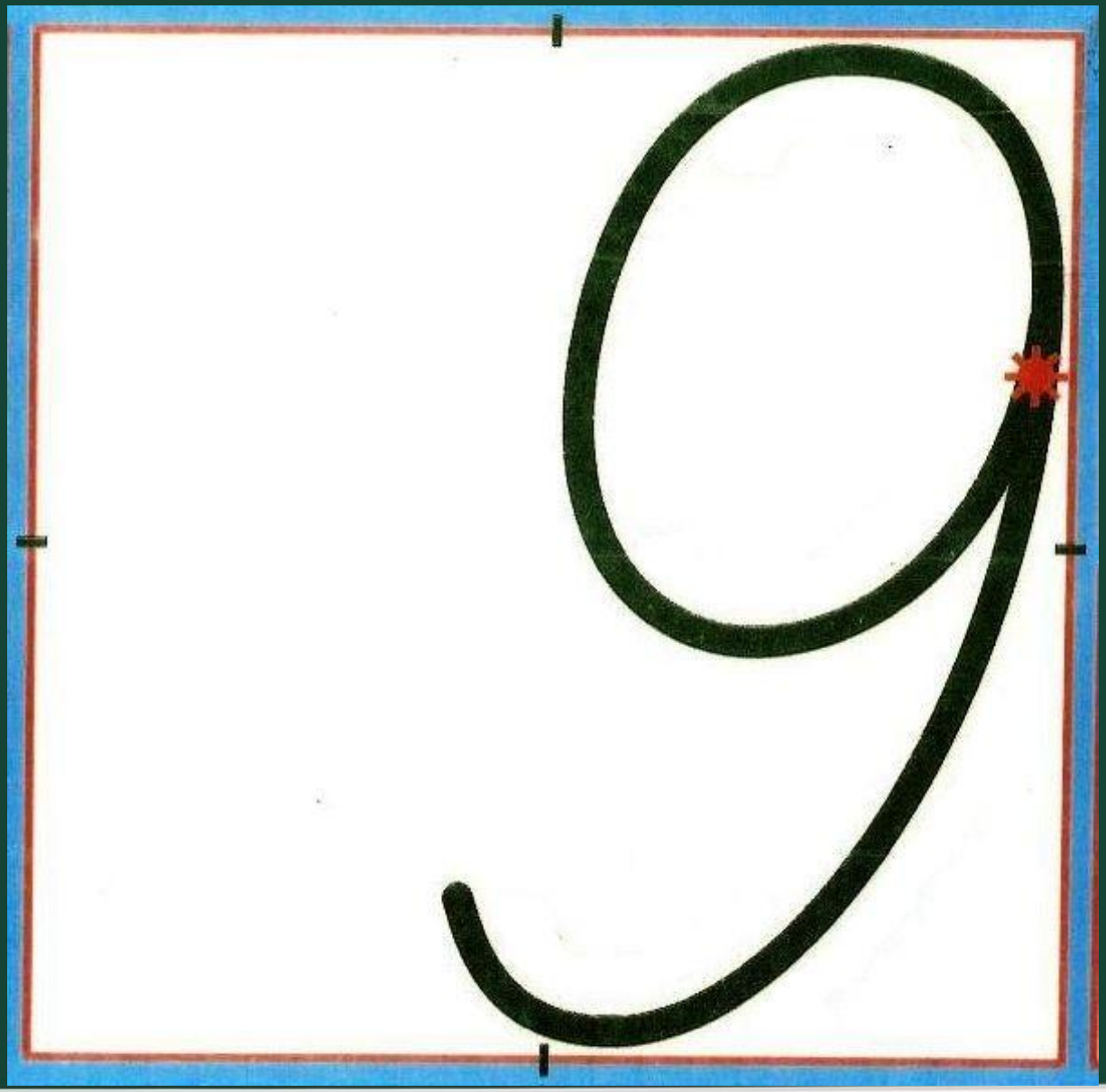
9

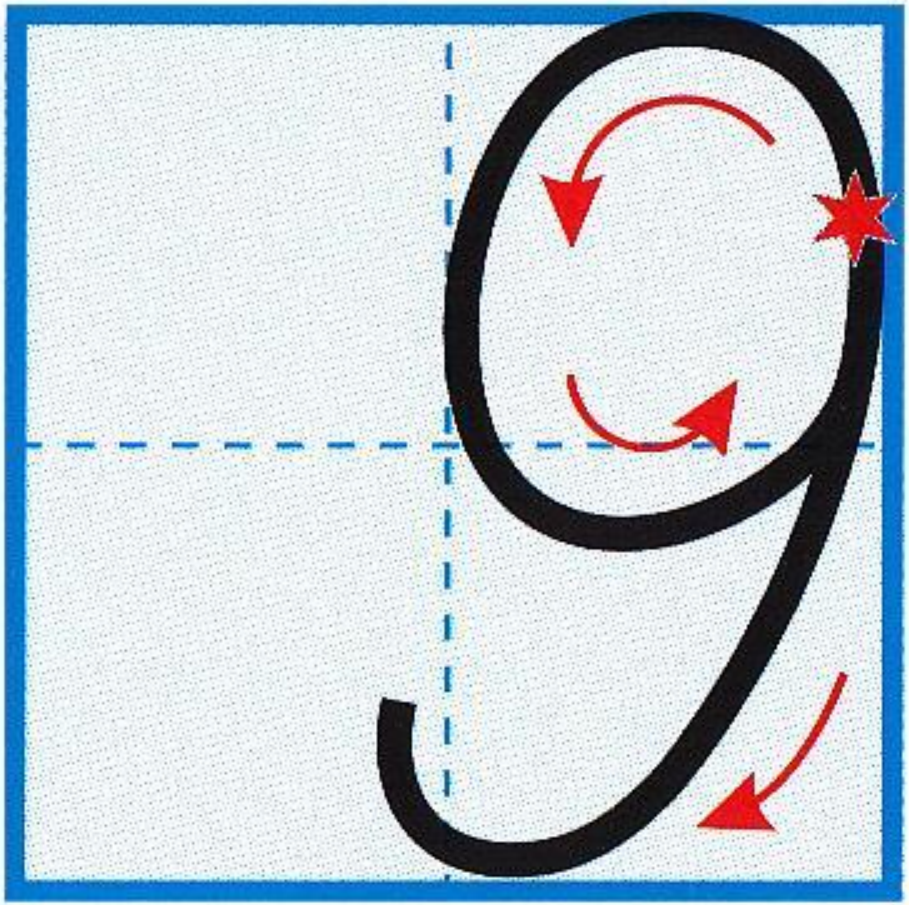

3 + 1	5 - 1	6 - 1	1 + 4
4 + 1	2 + 3	1 + 3	2 + 2

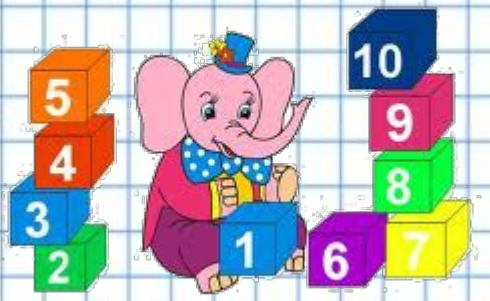

Ekaterina050466

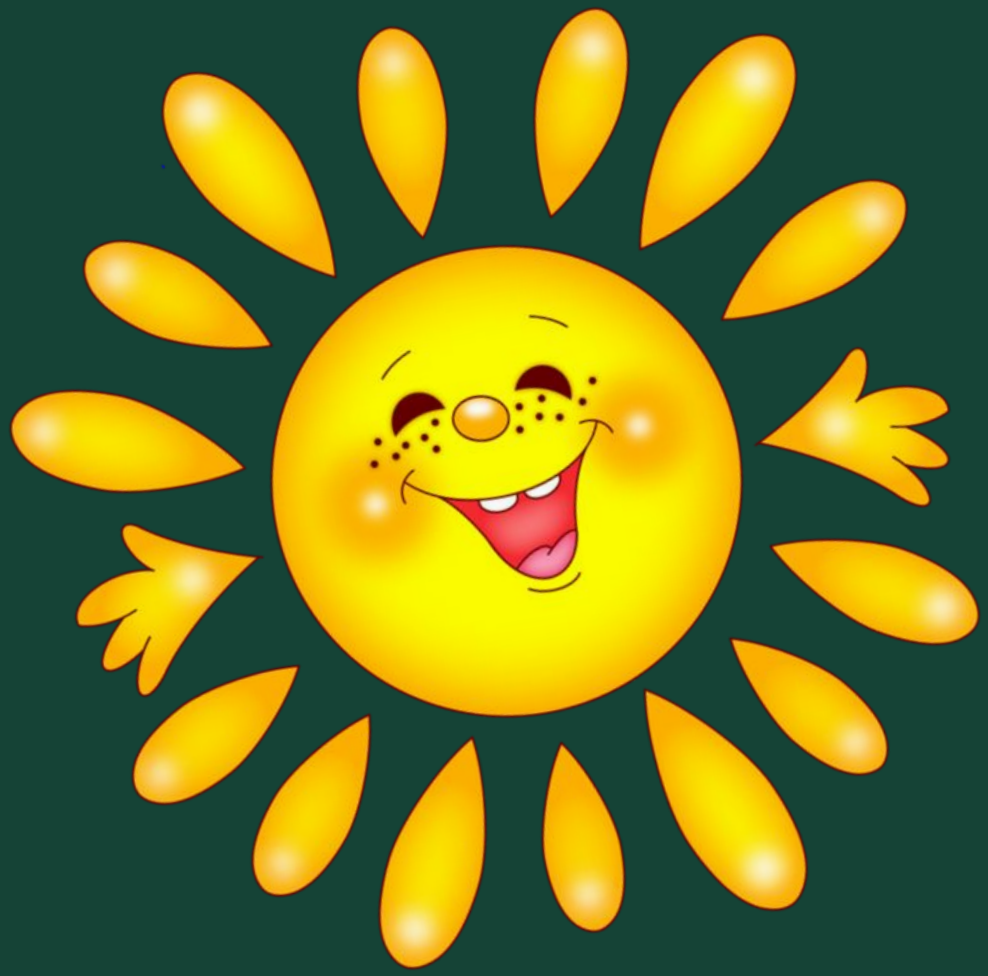

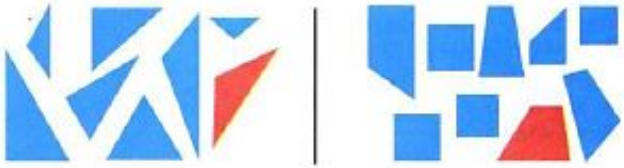

К восьми прибавить 1 получится □.
Из девяти вычесть 1 получится □.

7 + 1 = 8	8 + 1 = 9
8 ○ 7	9 ○ 8
8 − 1 = 7	9 − 1 = 8
7 ○ 8	8 ○ 9

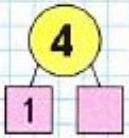

Сравни отрезки по длине.

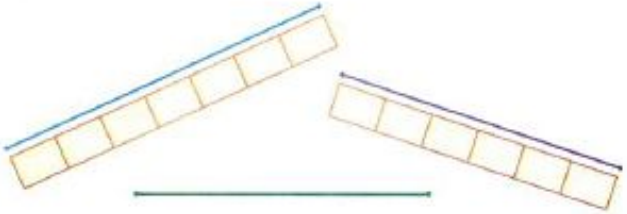

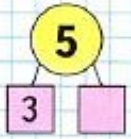

Выбери для каждого рисунка подходящую запись.

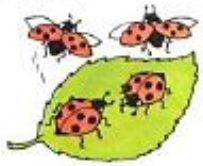

3 + 1
4 − 2
4 + 2
6 − 2
2 + 2

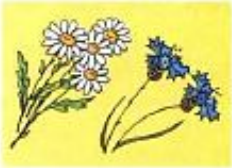

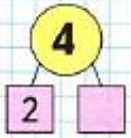

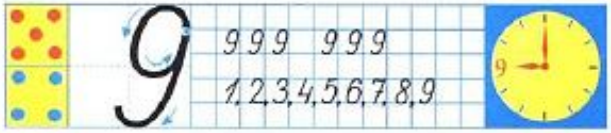

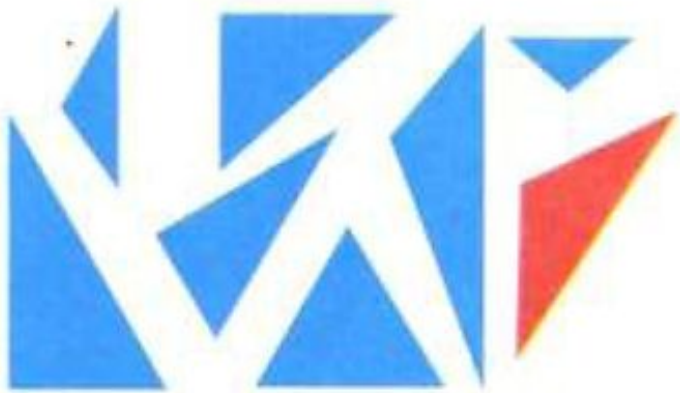

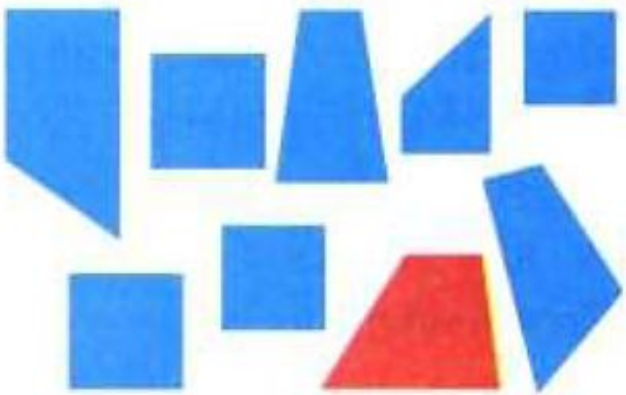

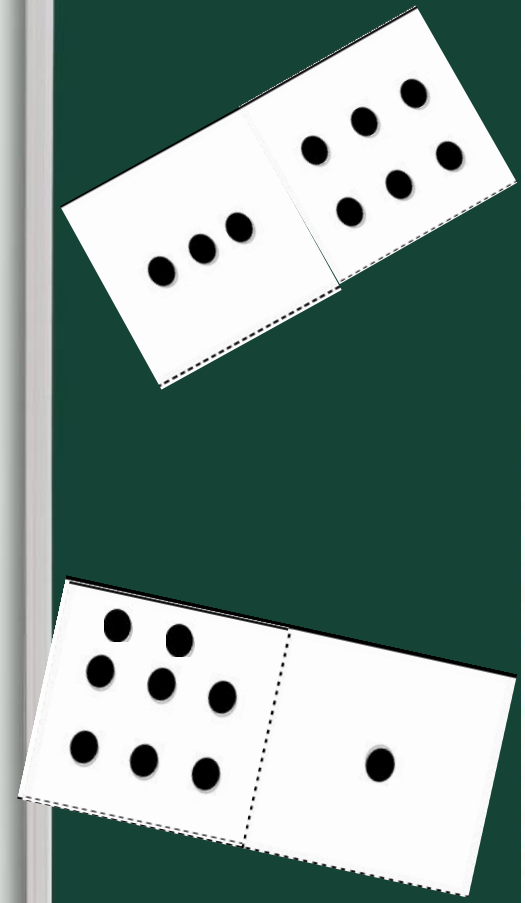

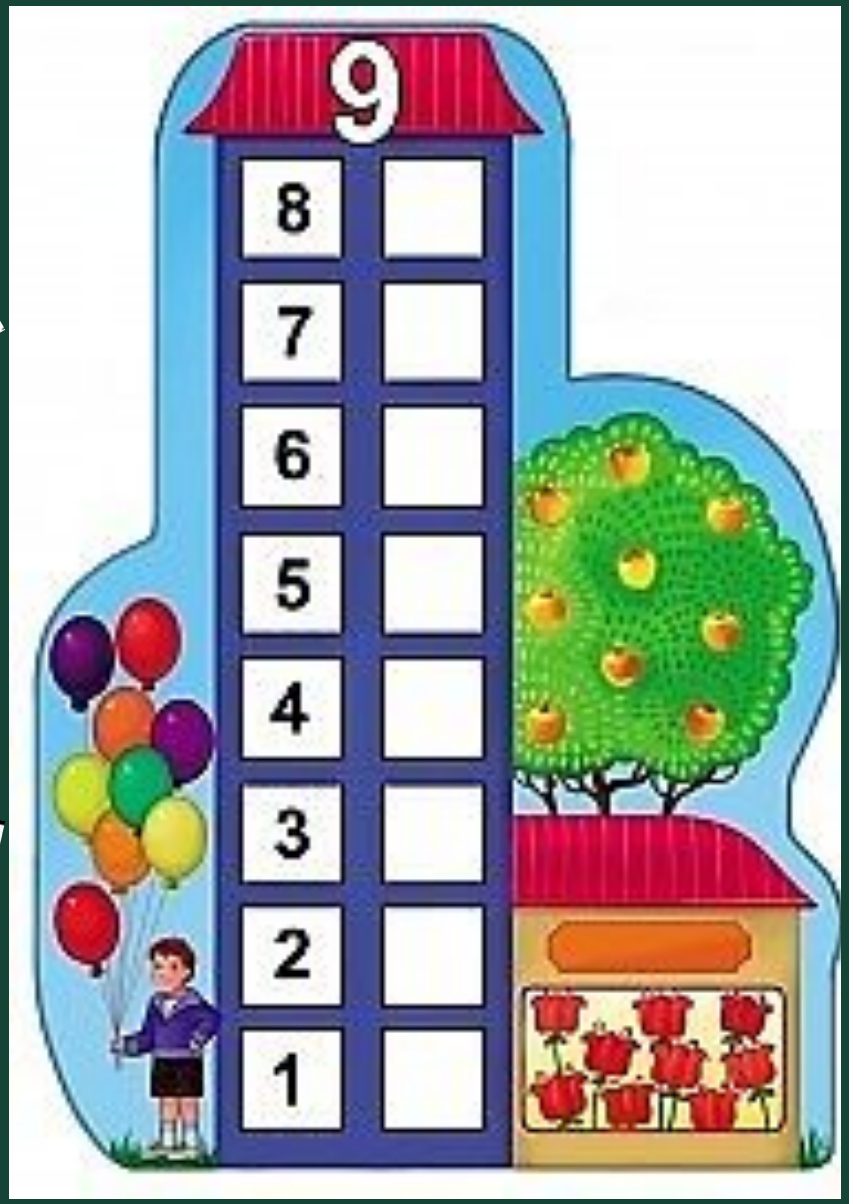

$7 + 1 = 8$

$8 \bigcirc 7$

$8 - 1 = 7$

$7 \bigcirc 8$

$8 + 1 = 9$

$9 \bigcirc 8$

$9 - 1 = 8$

$8 \bigcirc 9$

9
8
7
6
5
4
3
2
1

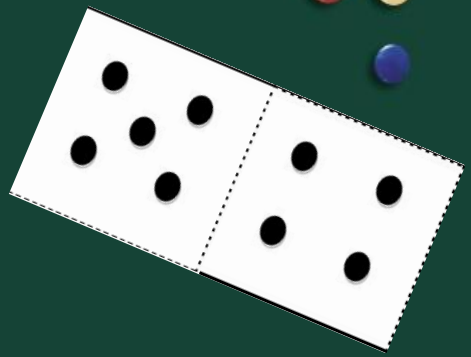

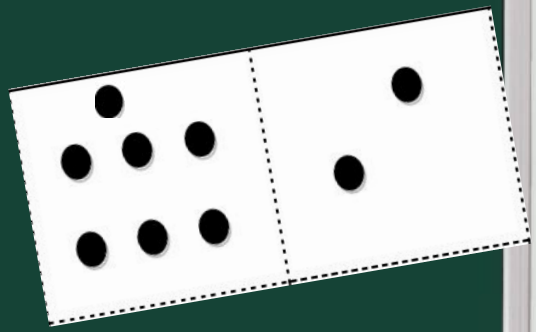

9

8	1
7	2
6	3
5	4
3	6
2	7
1	8

Как называется каждый многоугольник?

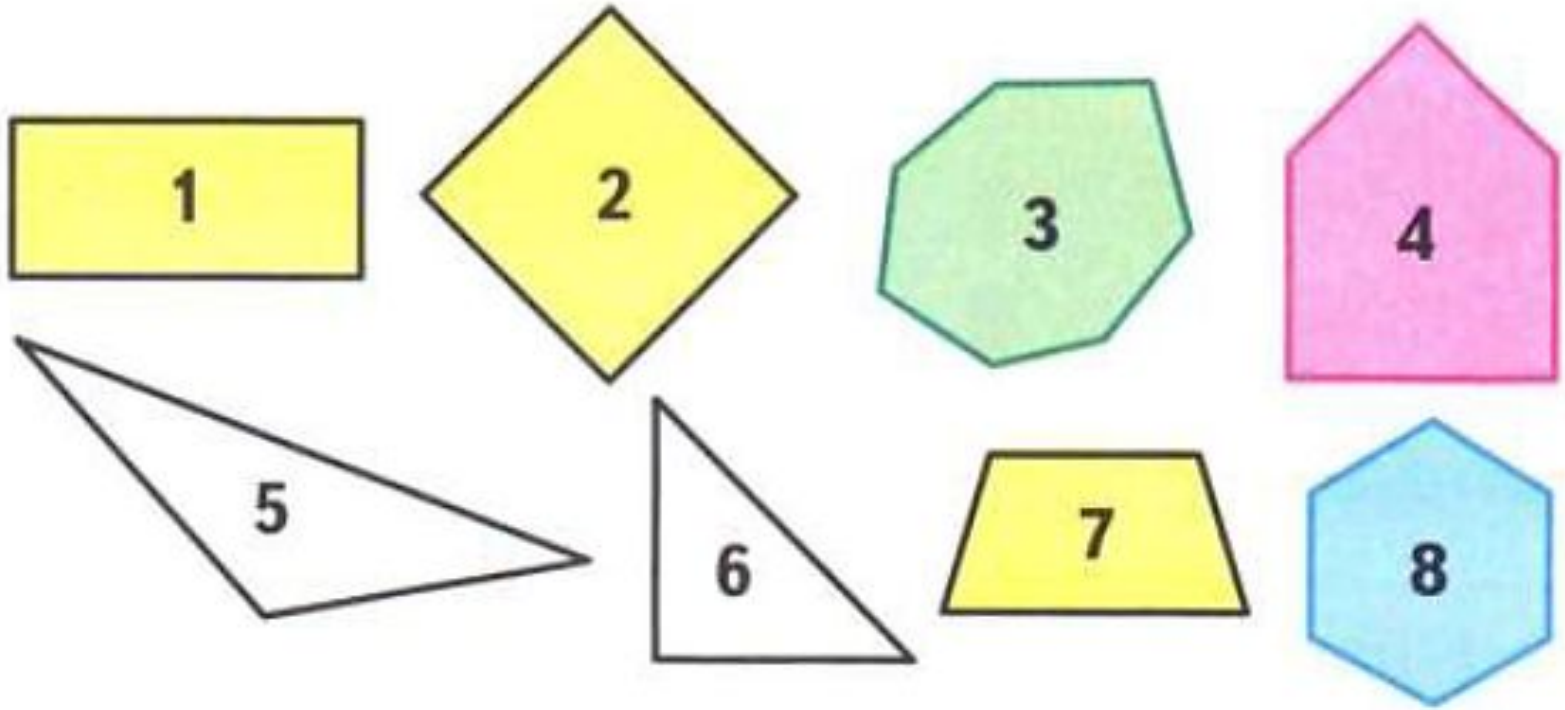

Выбери для каждого рисунка подходящую запись.

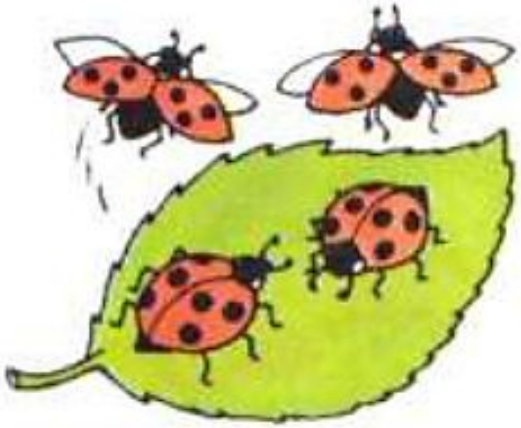

3 + 1
4 − 2
4 + 2
6 − 2
2 + 2

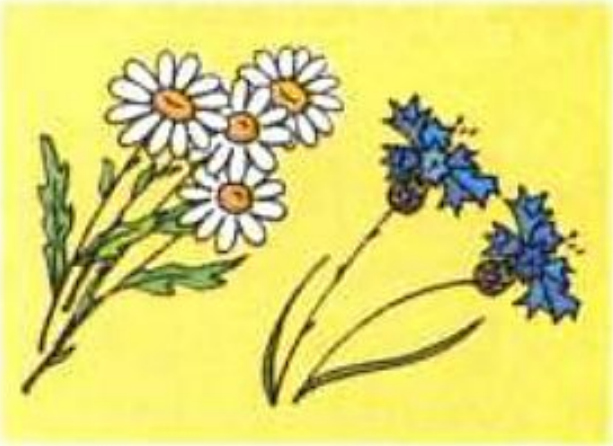

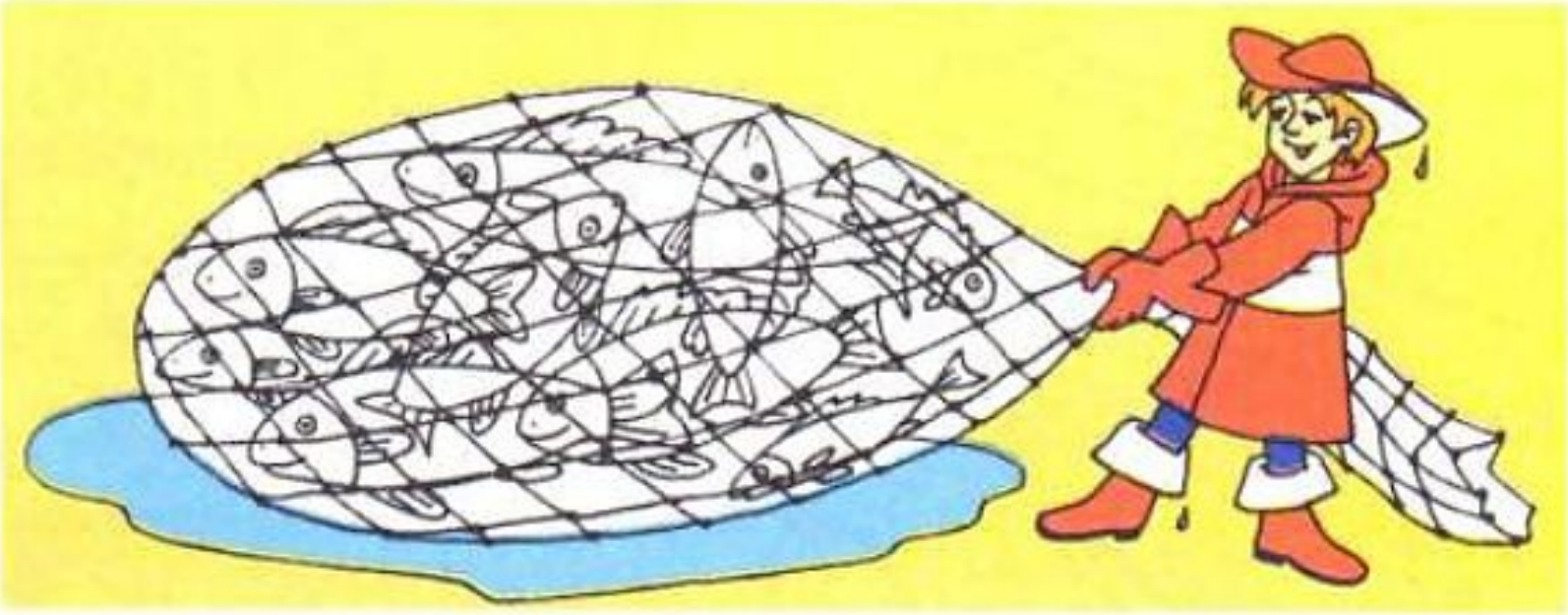

Сколько рыб поймал рыбак?

$5 + \square = 6$

$8 + 1 = \square$

$7 - 1 = \square$

$\square - 1 = 7$

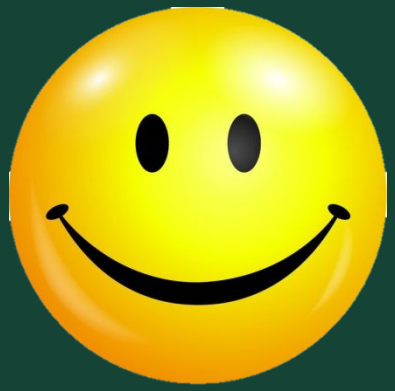

Урок понравился, мне было легко.

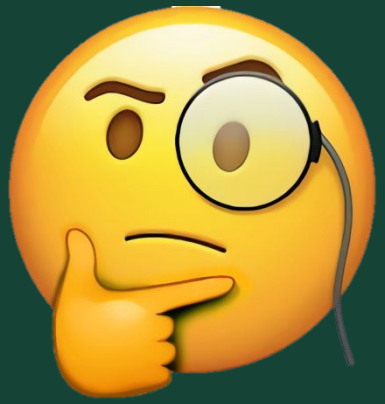

Мне не всё было понятно, приходилось подумать.

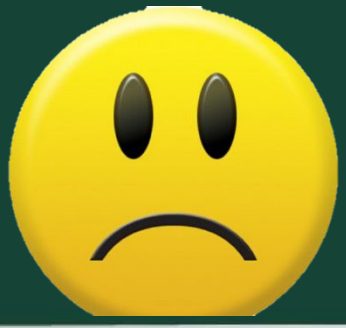

Мне было трудно и непонятно.