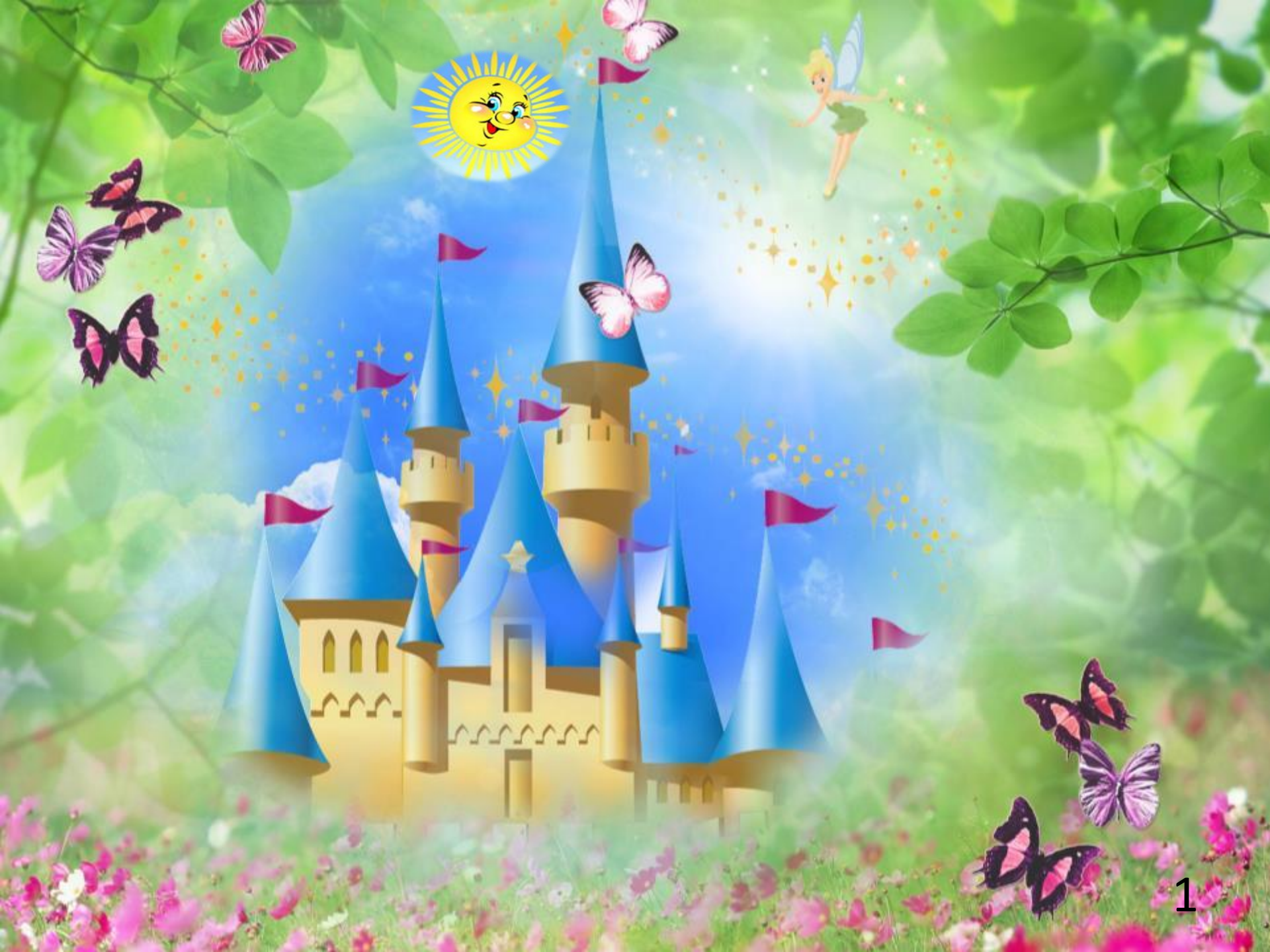

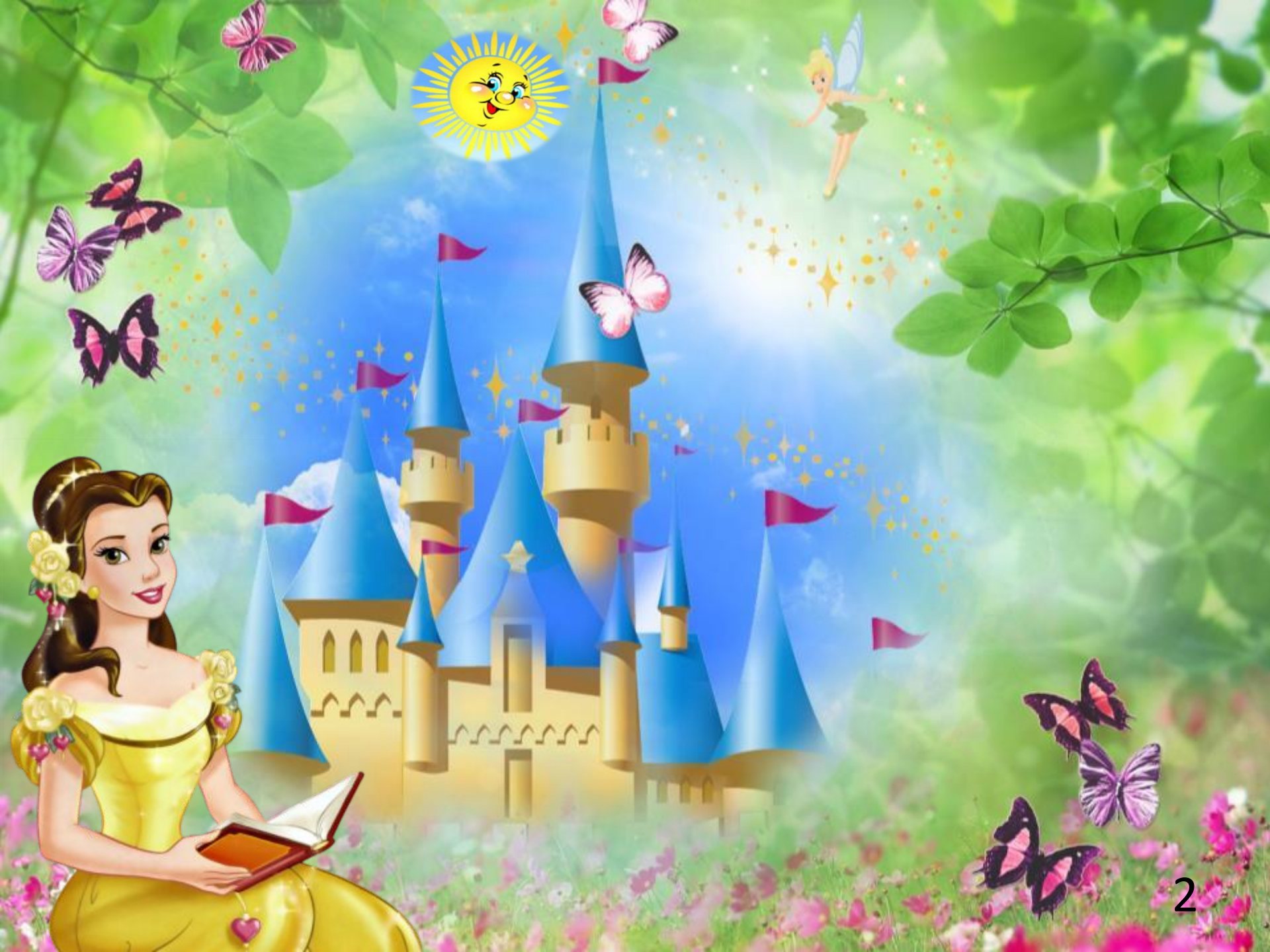

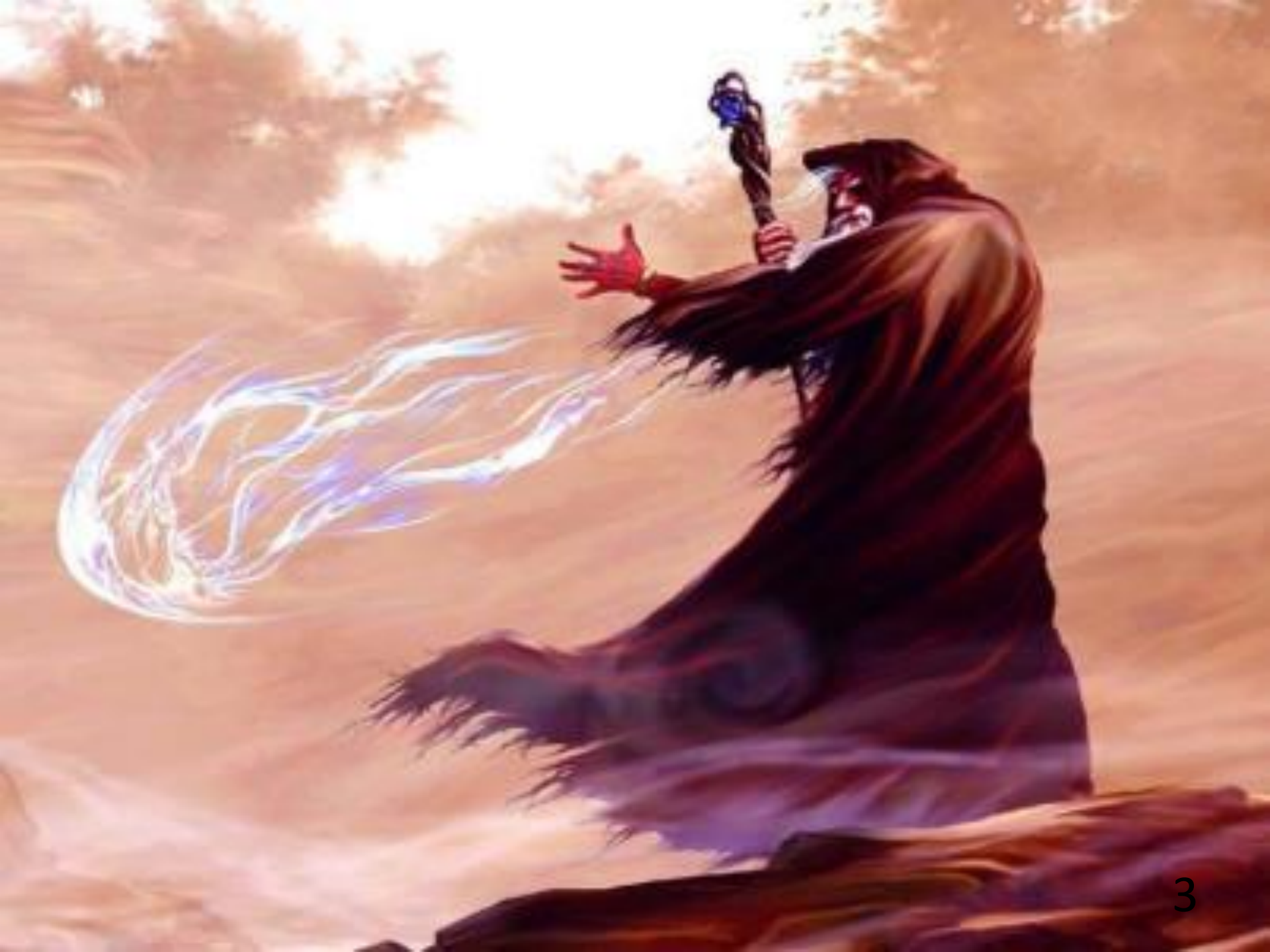

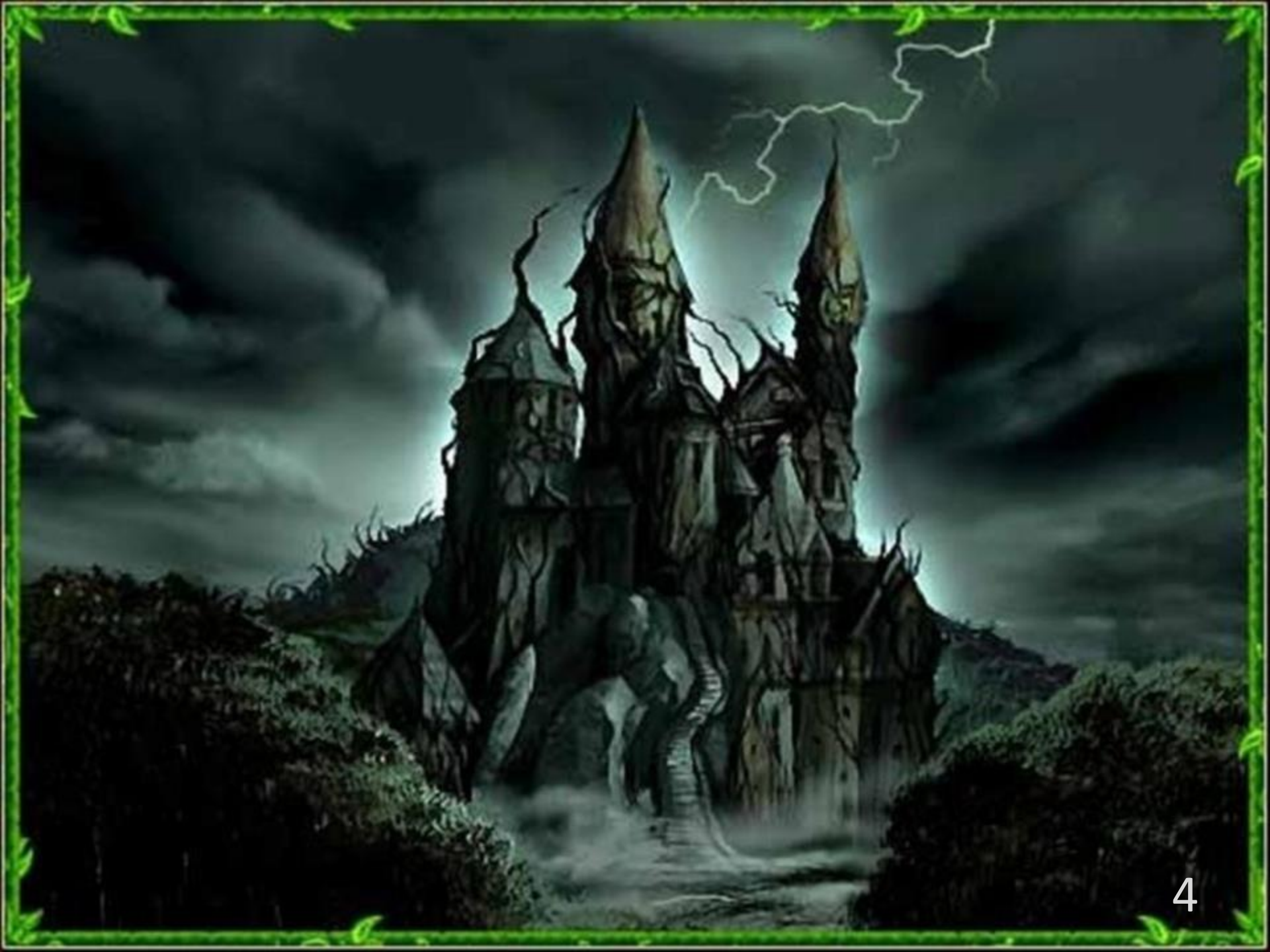

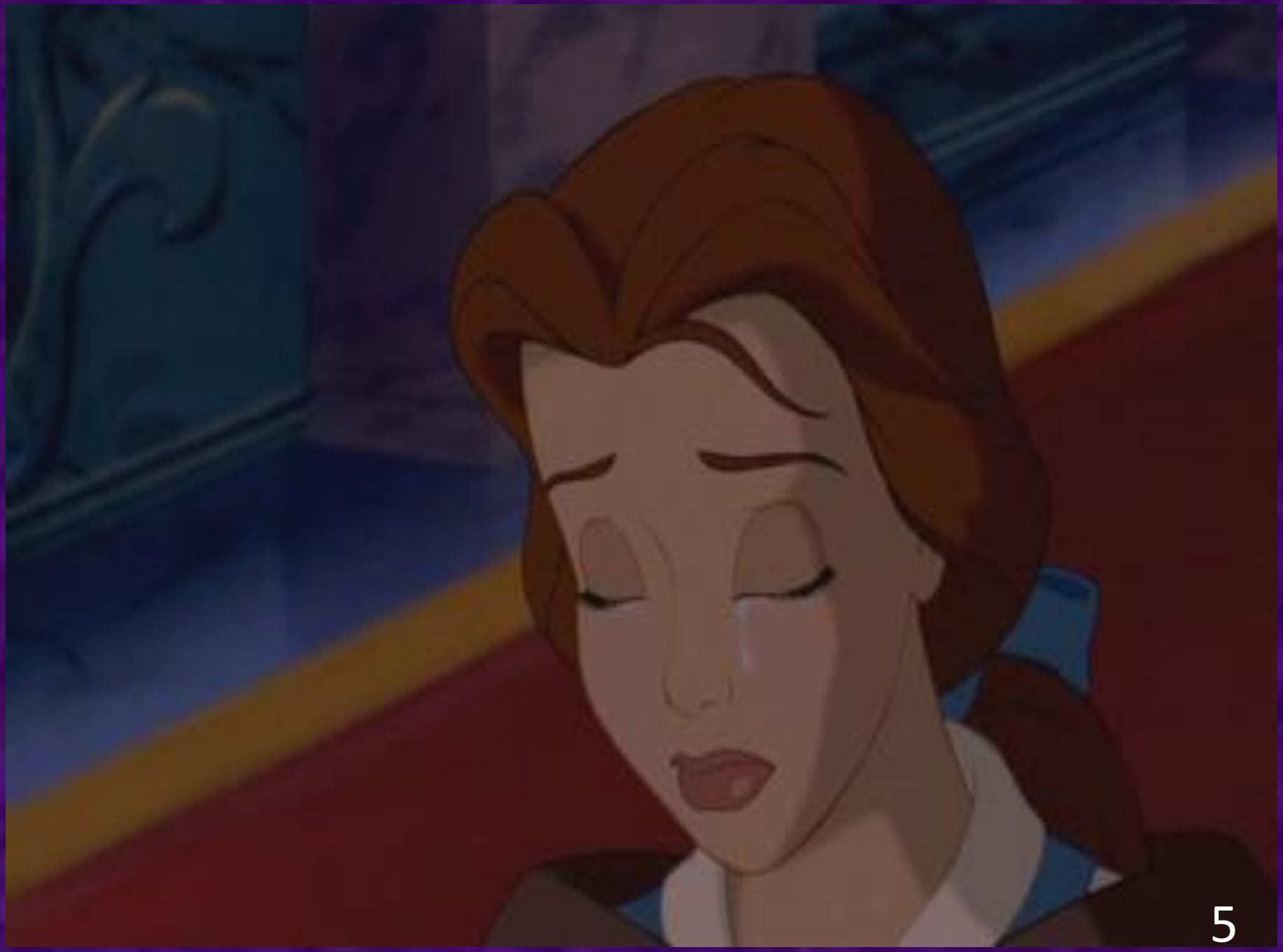

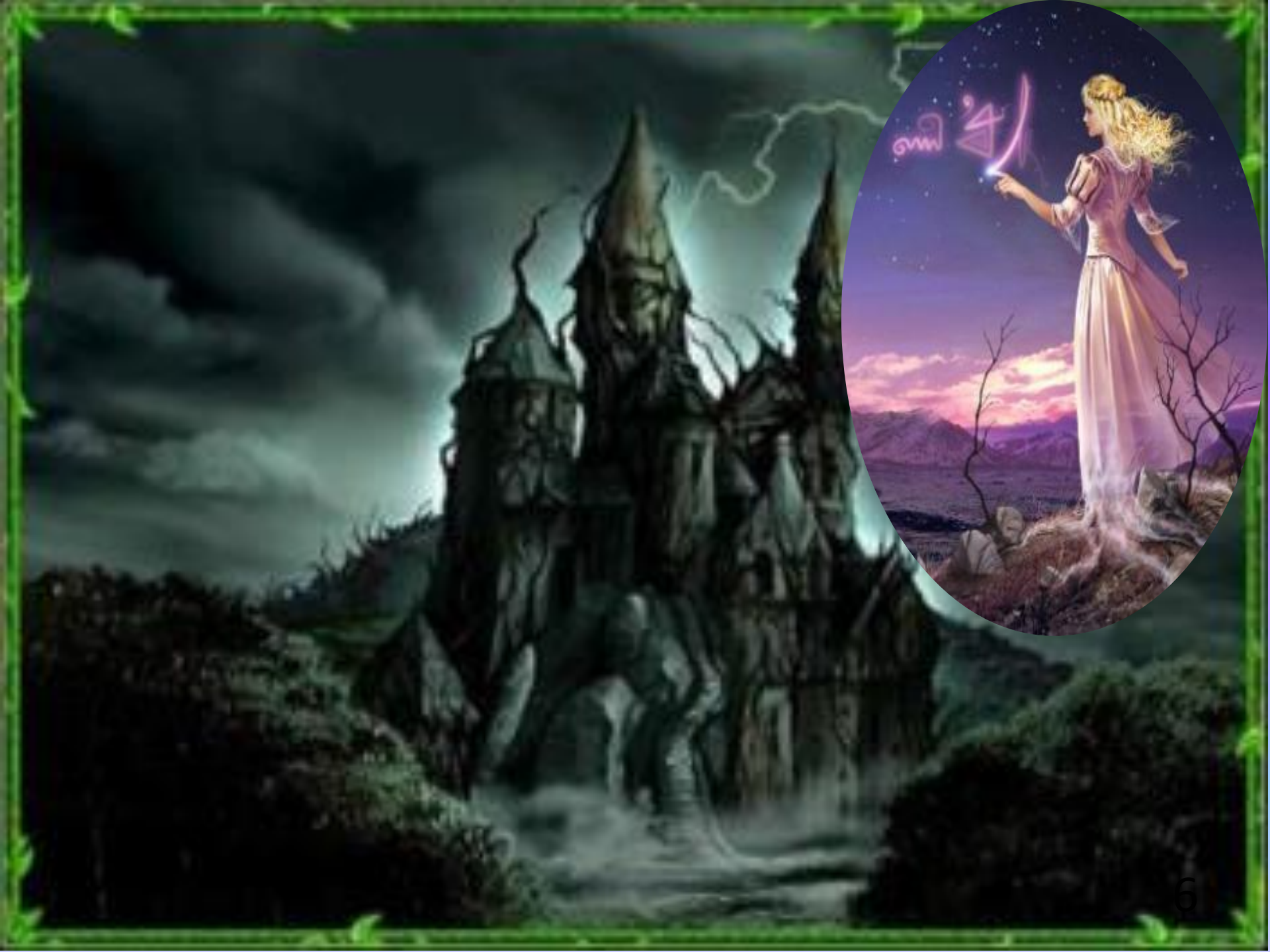

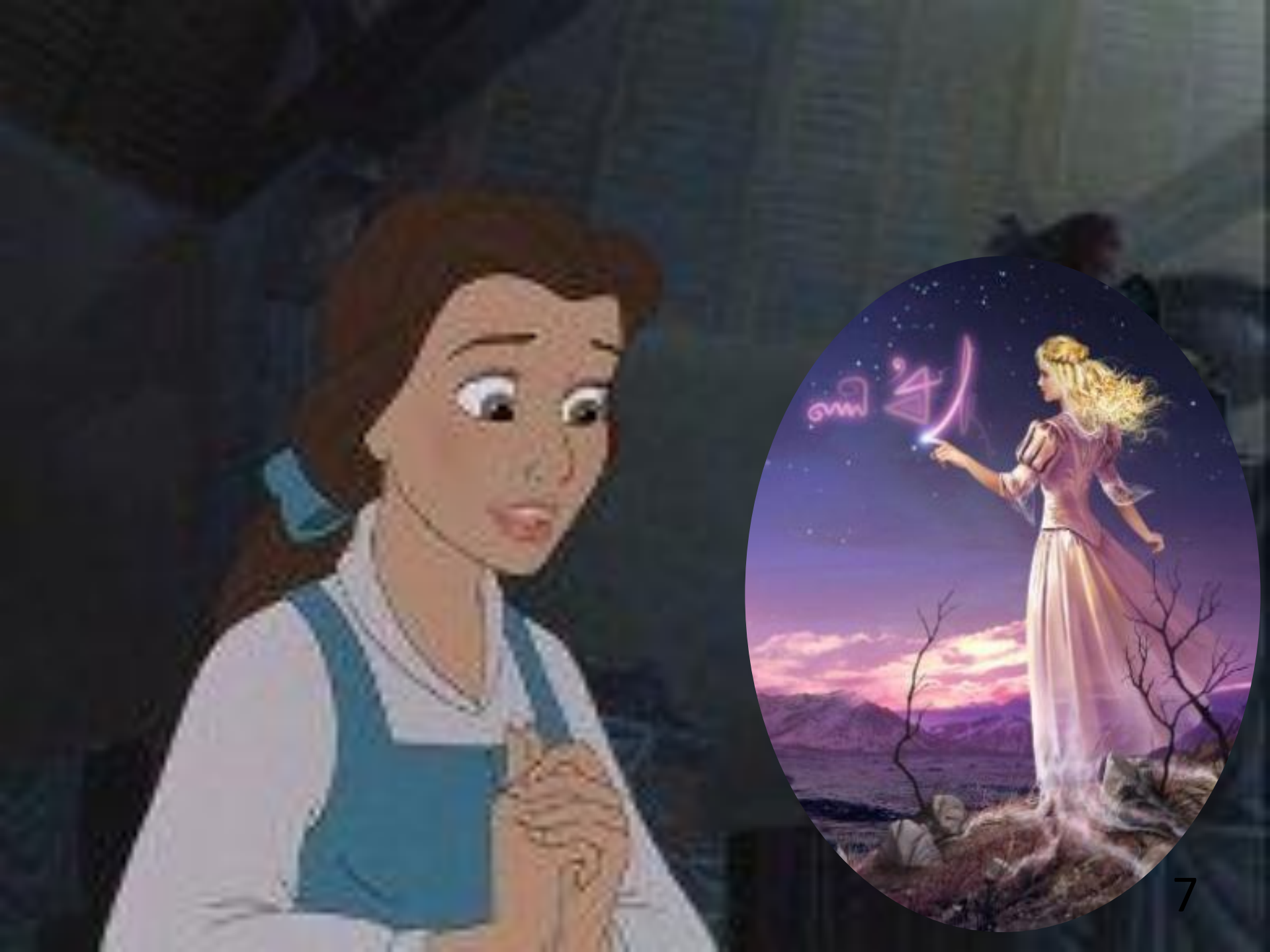

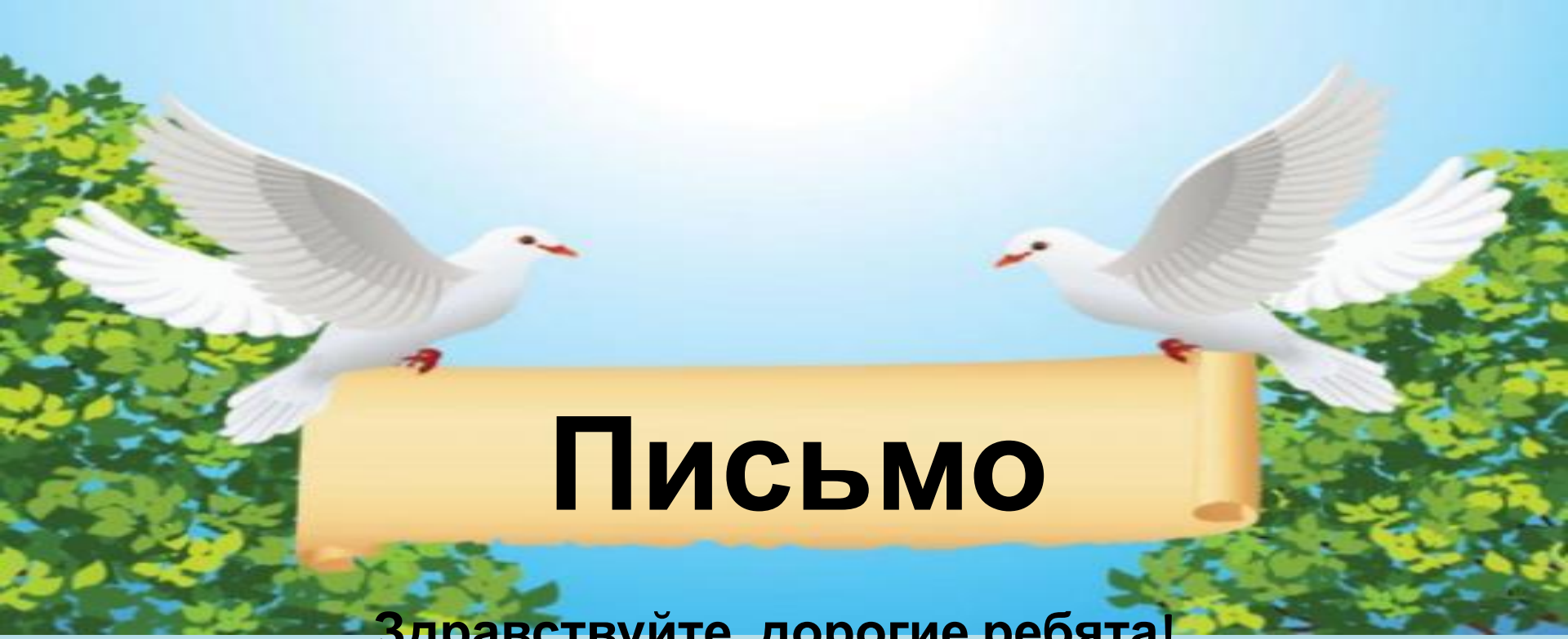

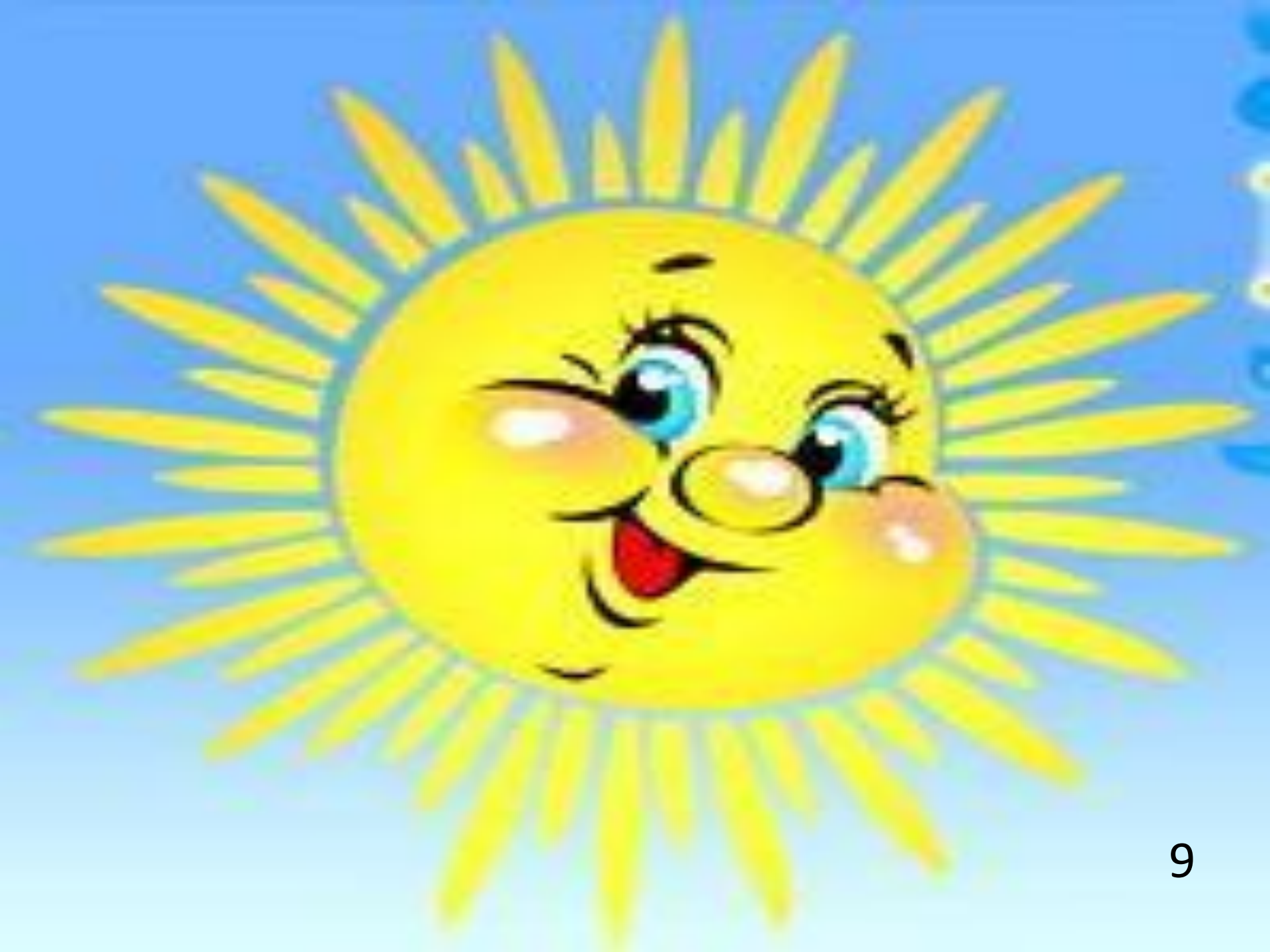

Здравствуйте, дорогие ребята!

Пишет вам царица Математика. Мне очень нужна ваша помощь. Дело в том, что мой математический замок заколдовал злой волшебник. И одолеть его я смогу только с вашей помощью. Вам необходимо очень постараться, чтобы выполнить все задания правильно и тогда над моим замком снова засияет ласковое солнце, зацветут цветы, защебечут птицы. Вы сообразительные, умные, внимательные дети. Помогите мне.

10 5 = 15	11 5 = 16
6 4 = 10	16 4 = 20
15 2 = 13	13 2 = 15

10 + 5 = 15	11 + 5 = 16
6 + 4 = 10	16 + 4 = 20
15 - 2 = 13	13 + 2 = 15

СОСТАВЬ РЕШИ ЗАДАЧУ НА СЛОЖЕНИЕ

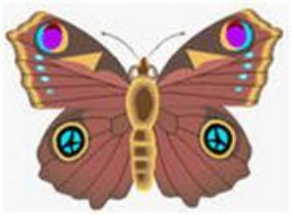

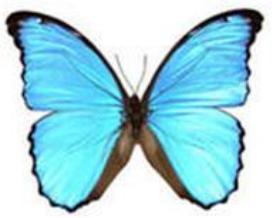

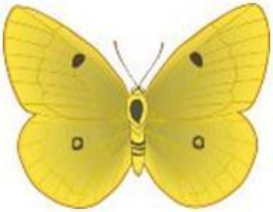

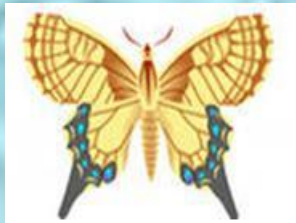

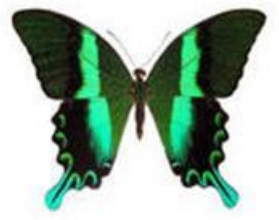

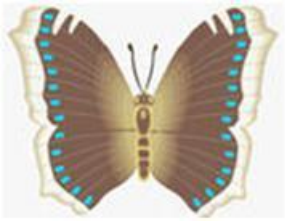

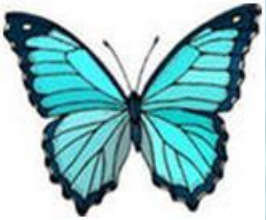

3+4=…

СОСТАВЬ И РЕШИ ЗАДАЧУ НА ВЫЧИТАНИЕ

6-2= …

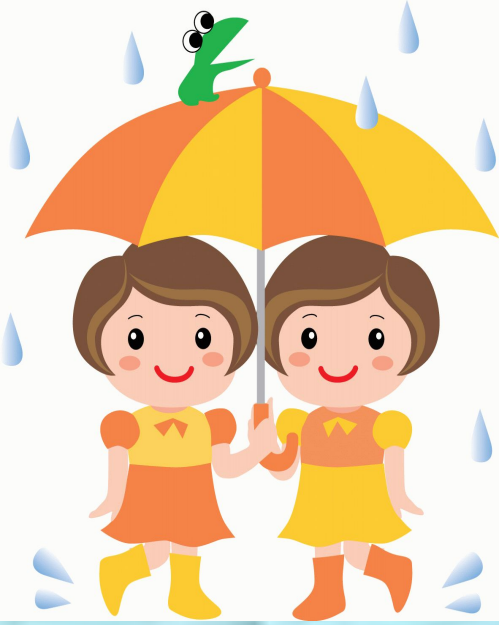

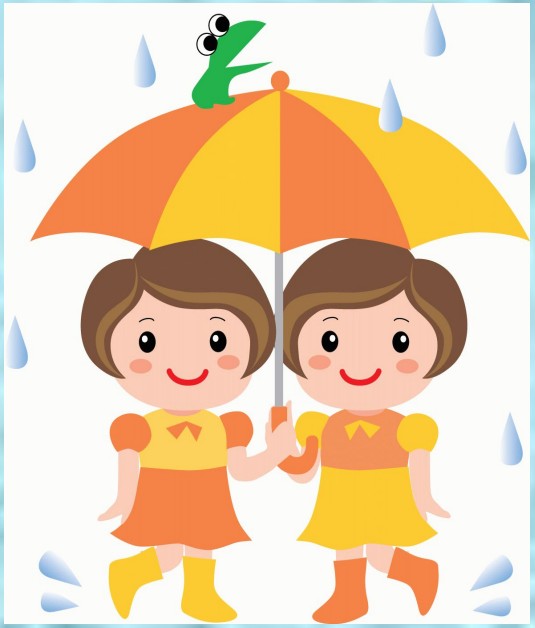

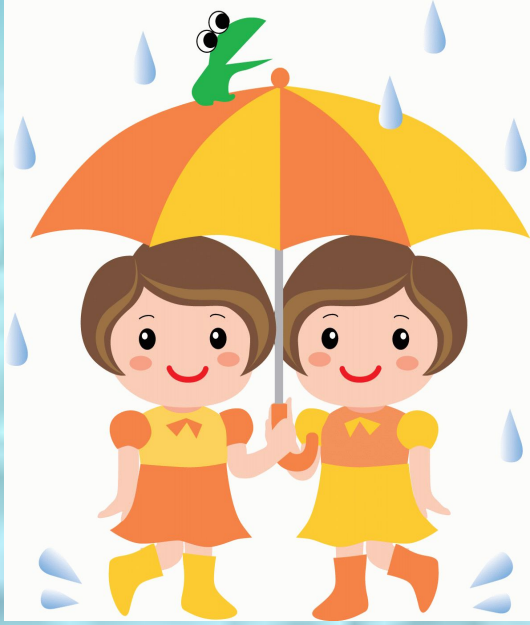

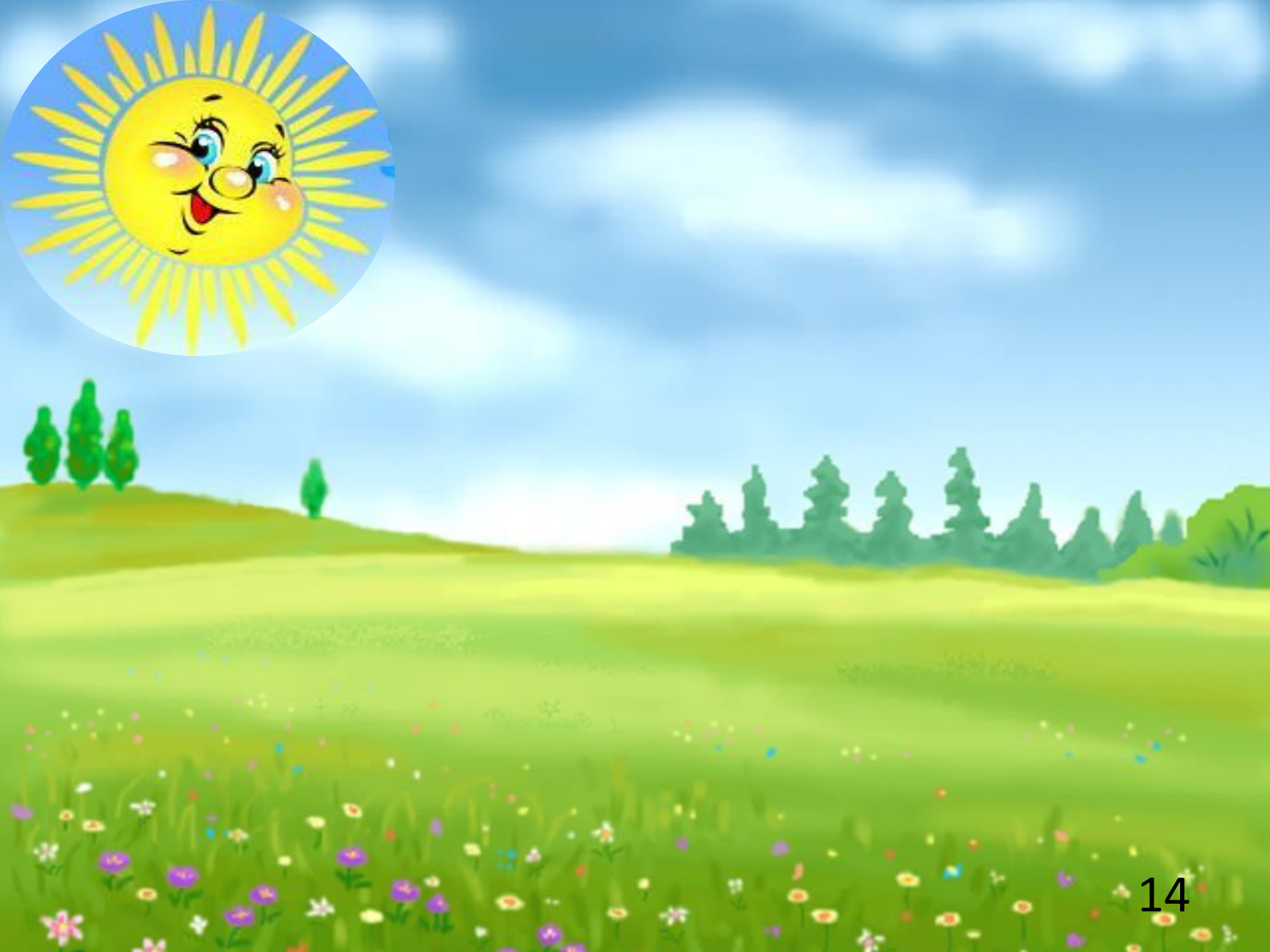

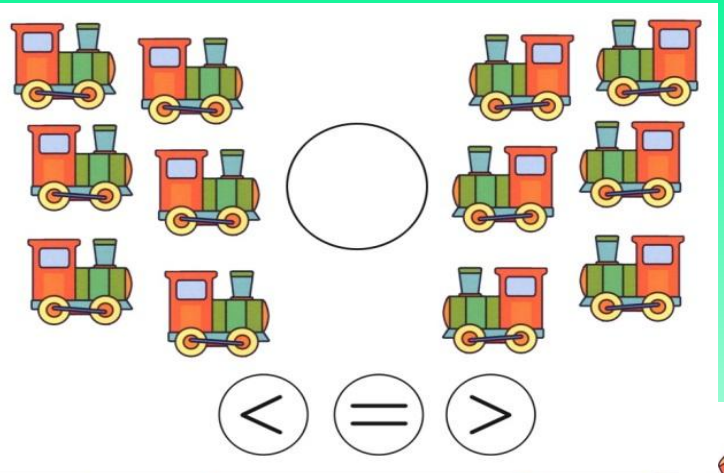

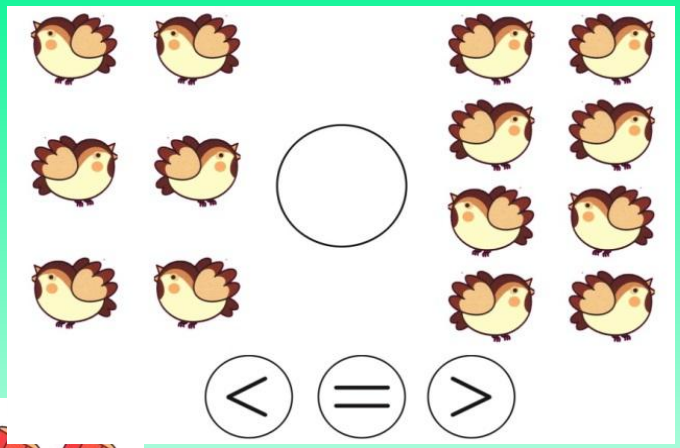

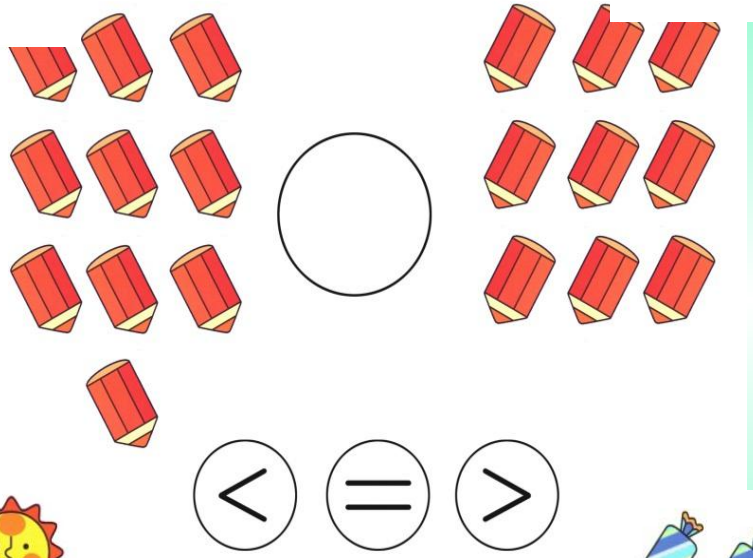

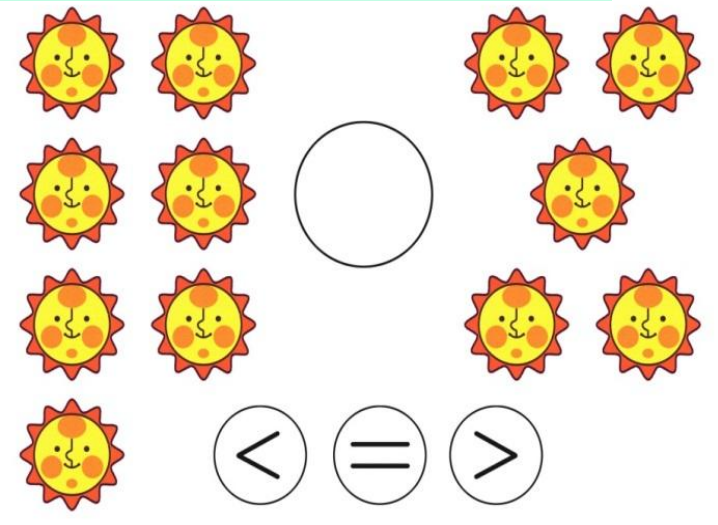

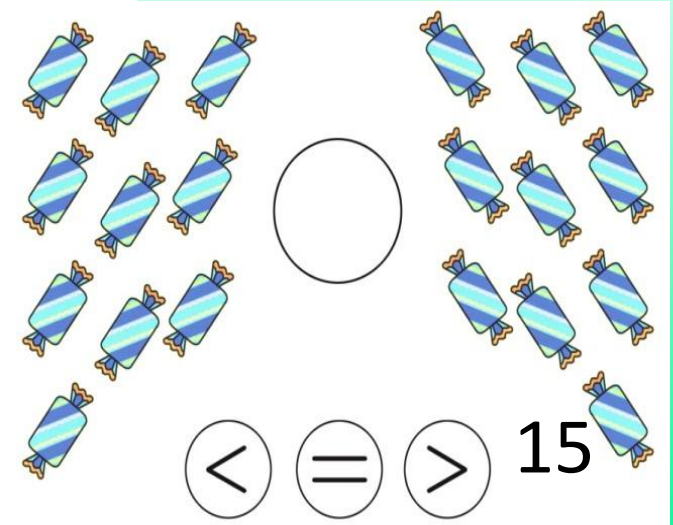

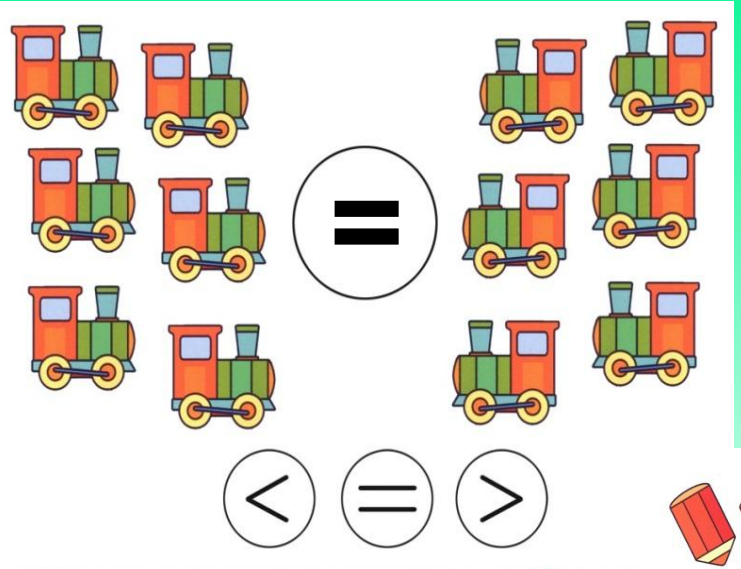

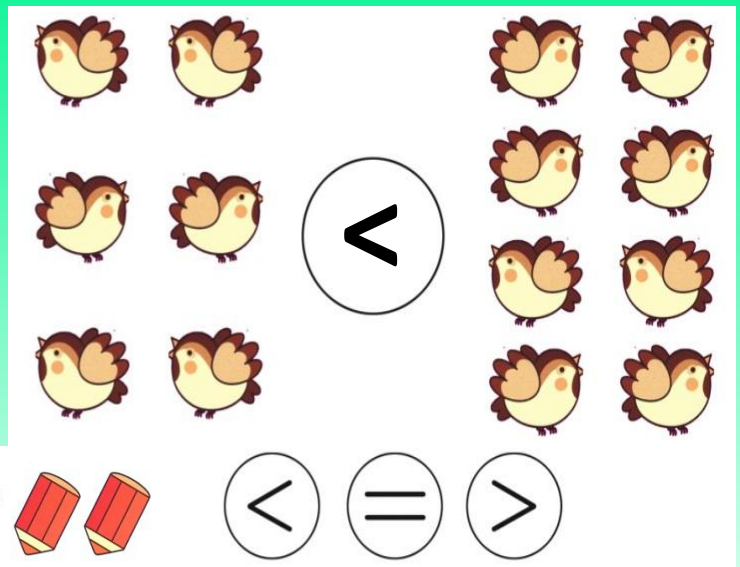

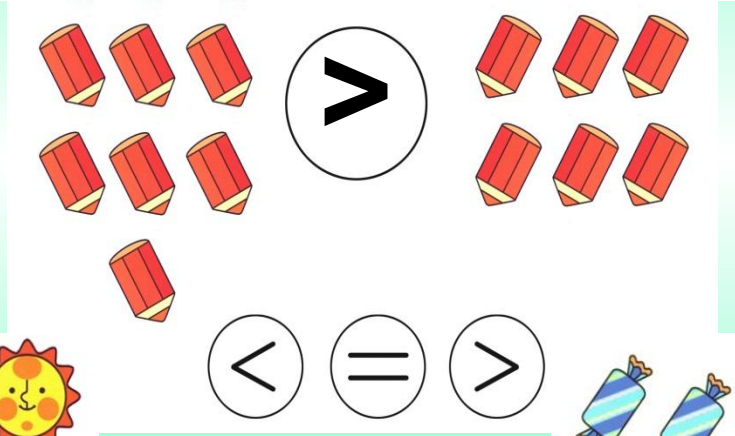

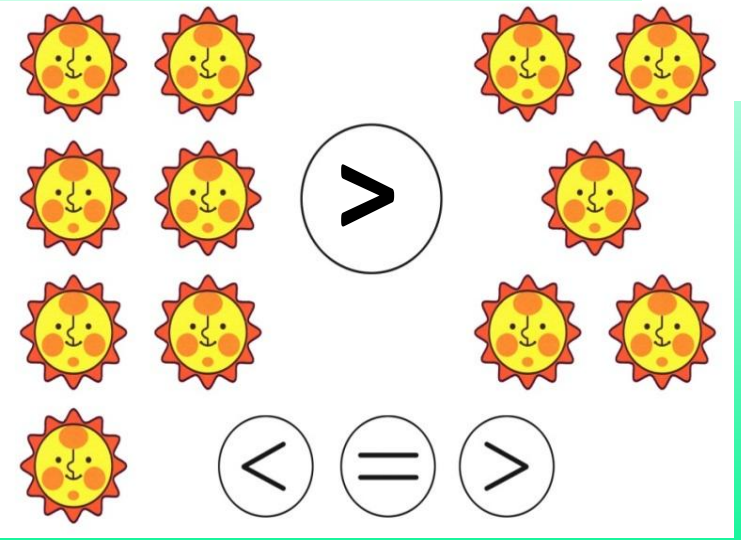

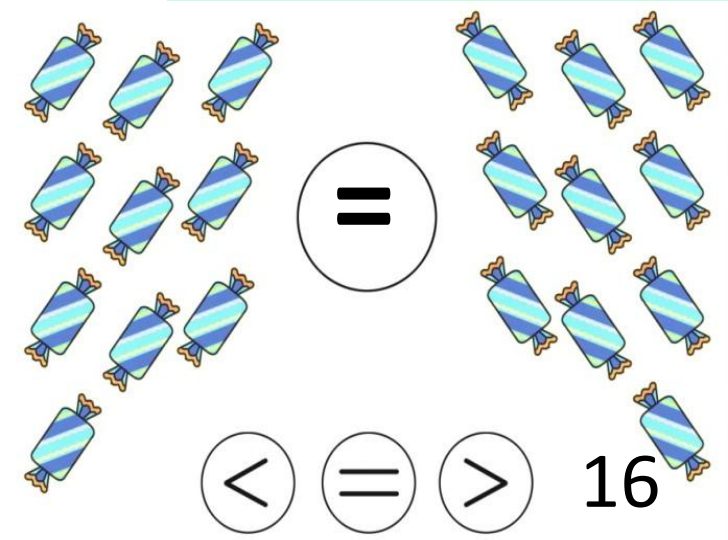

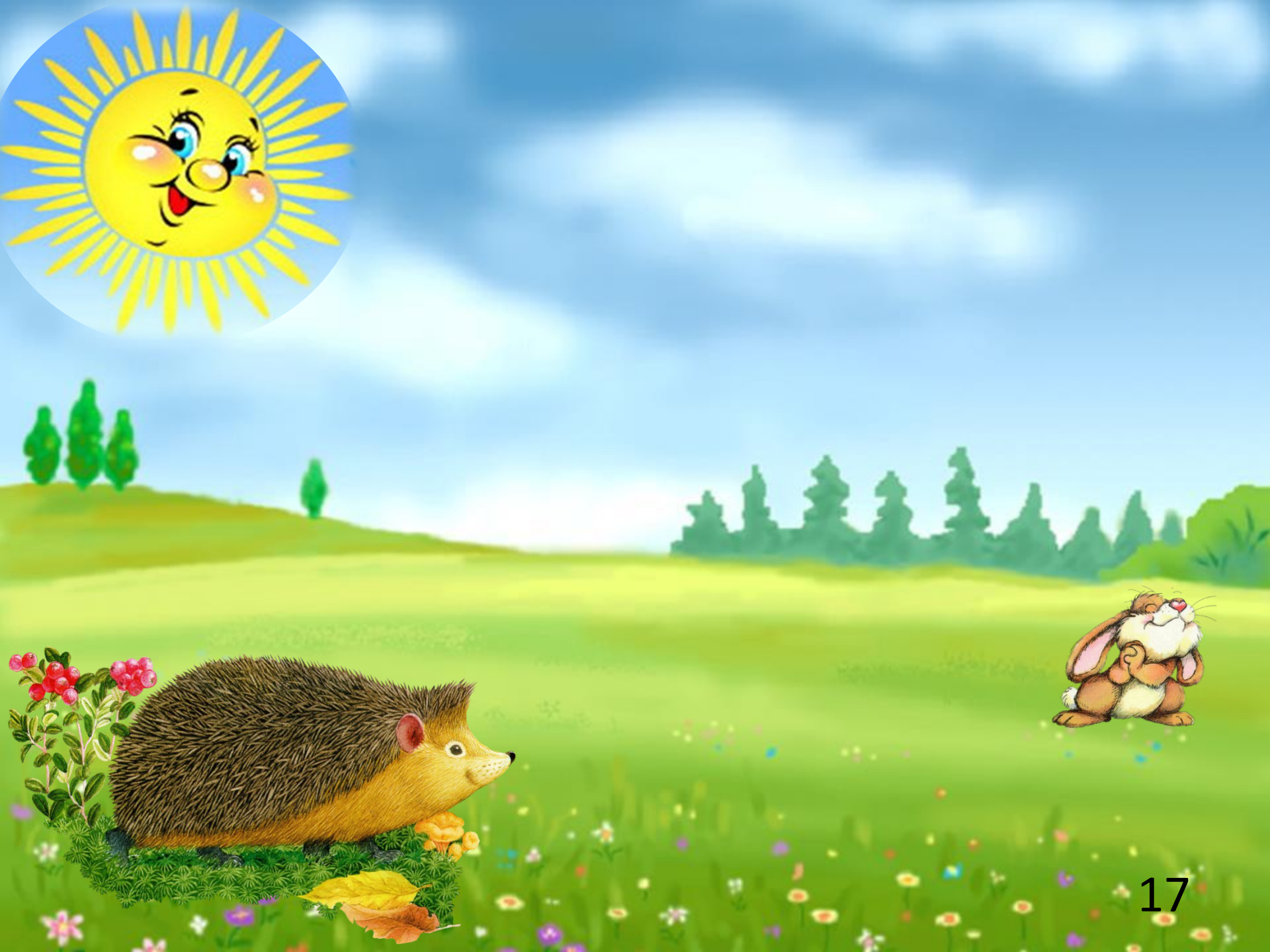

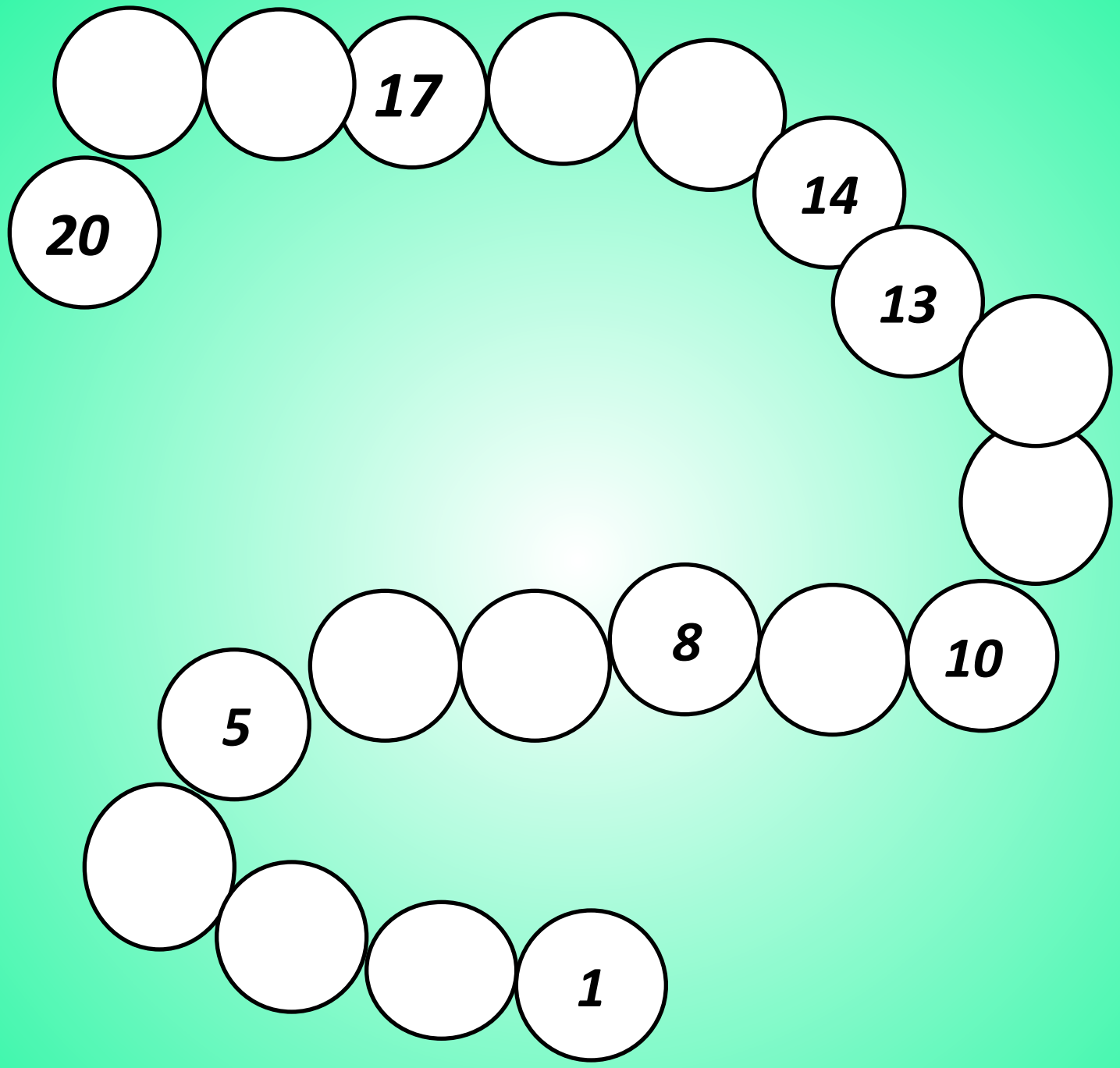
17
20
14
13
8
10
5
1

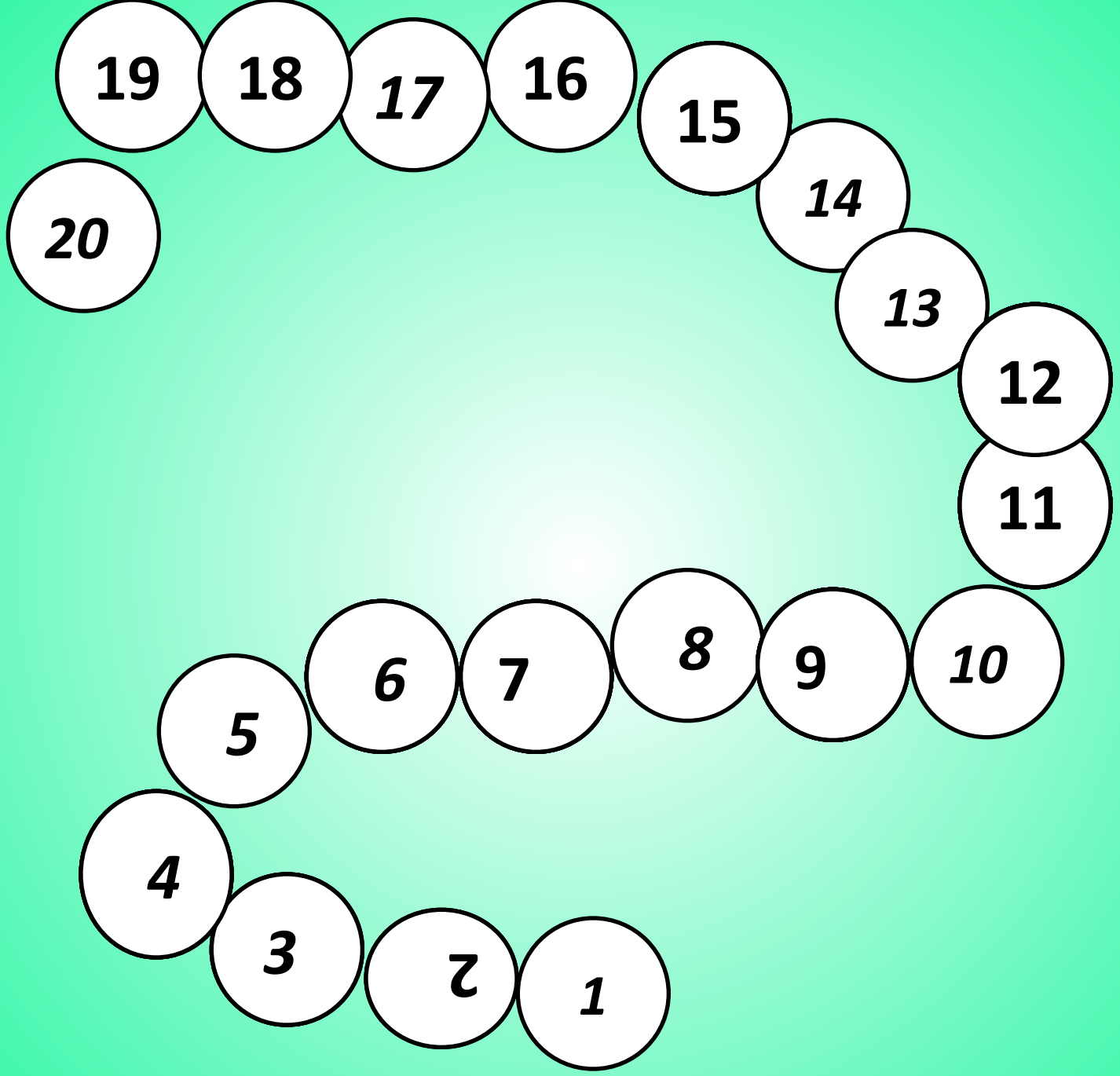
1
2
3
4
5
6
7
8
9
10
11
12
13
14
15
16
17
18
19
20

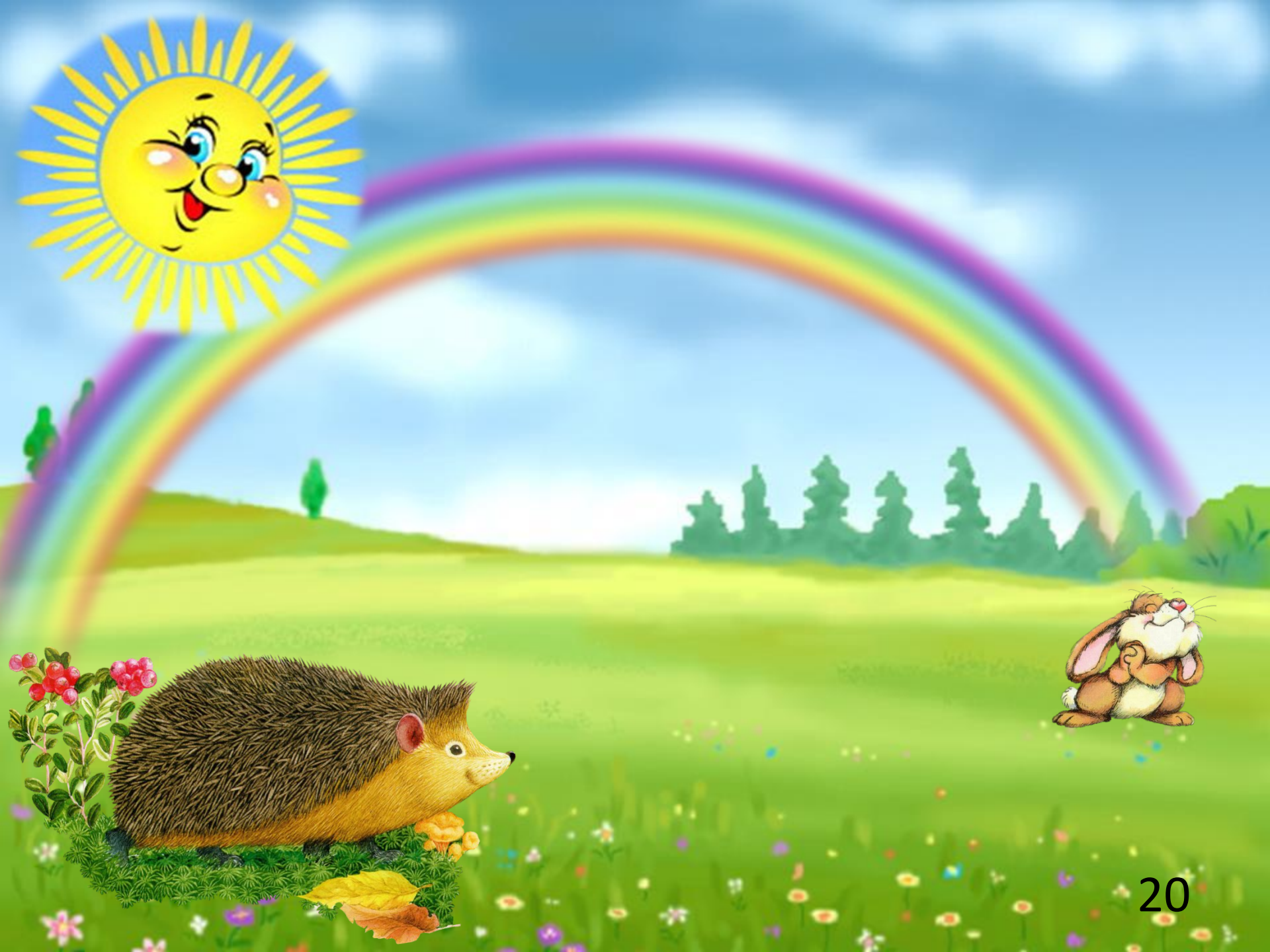

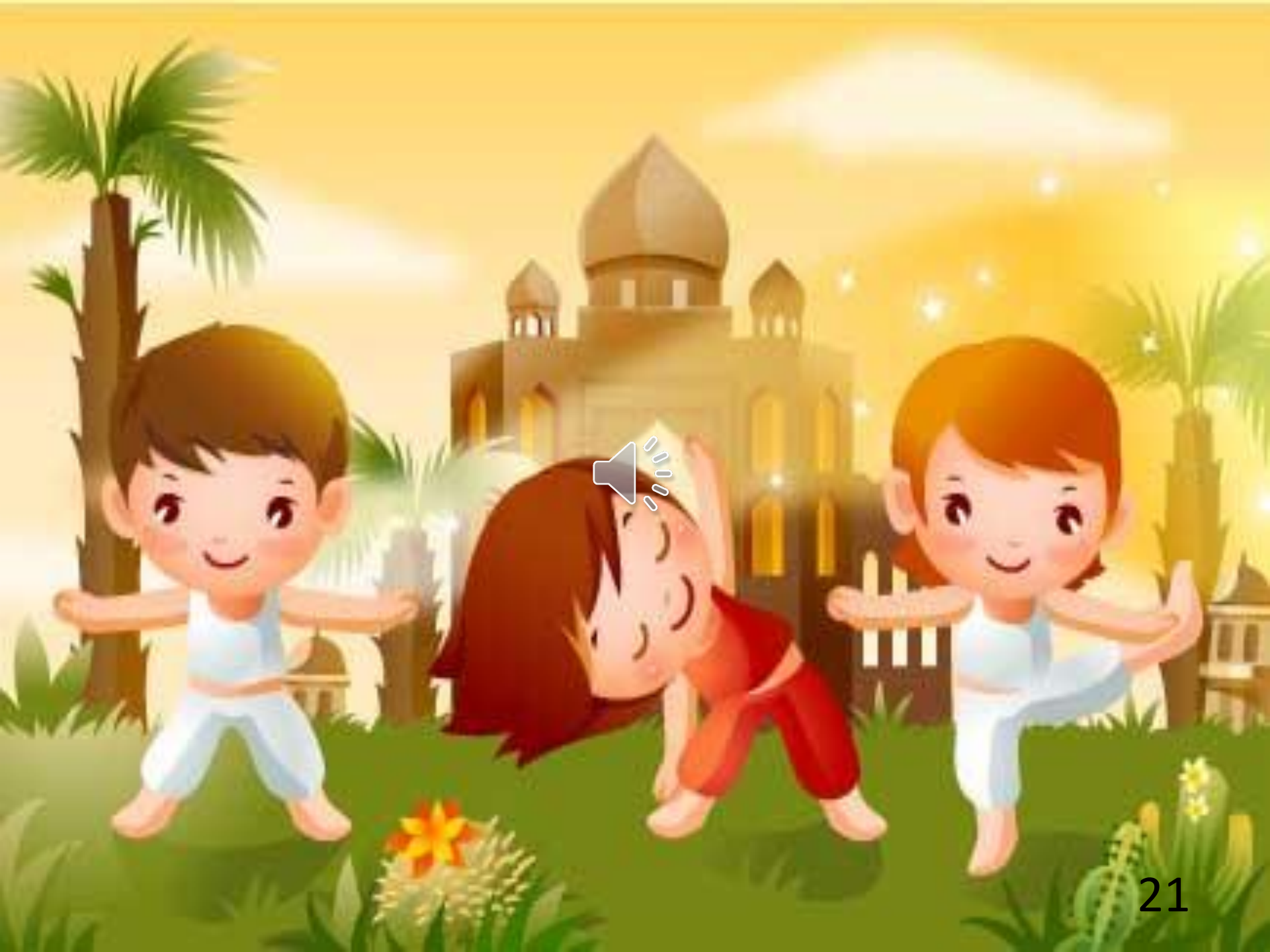

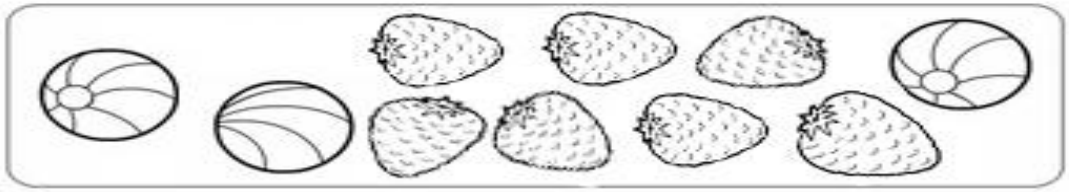

6+2

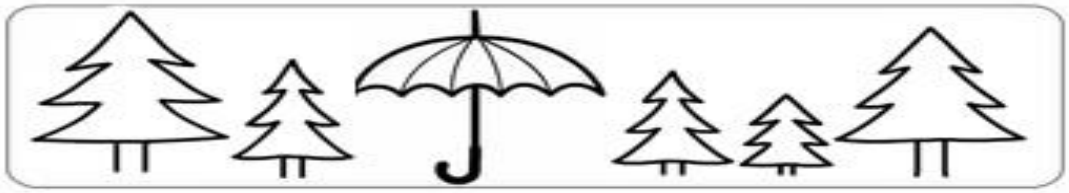

4+3

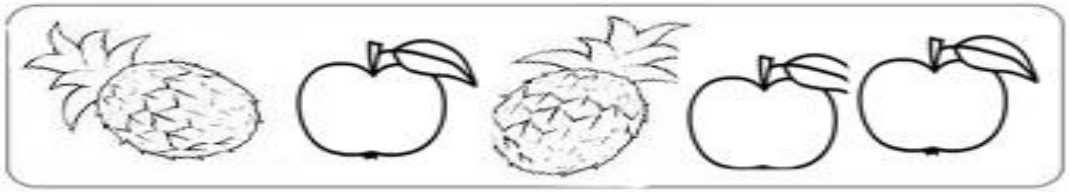

5+1

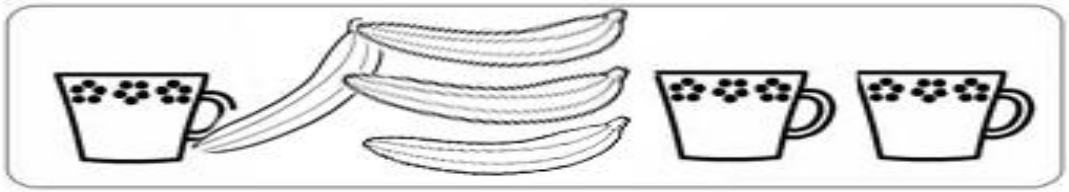

2+3

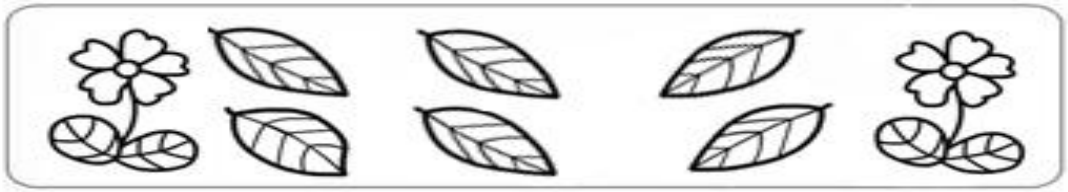

7+3

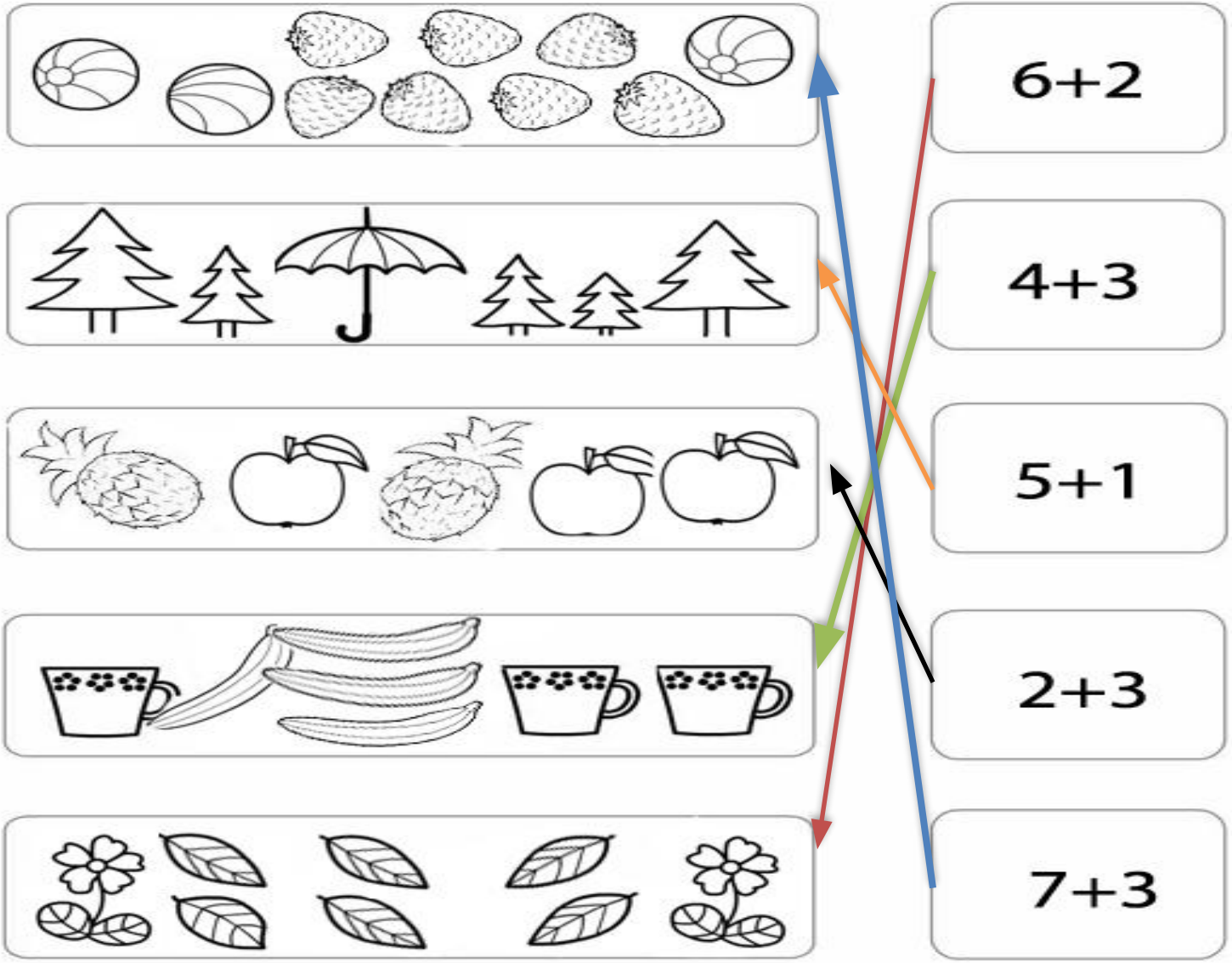
6+2
4+3
5+1
2+3

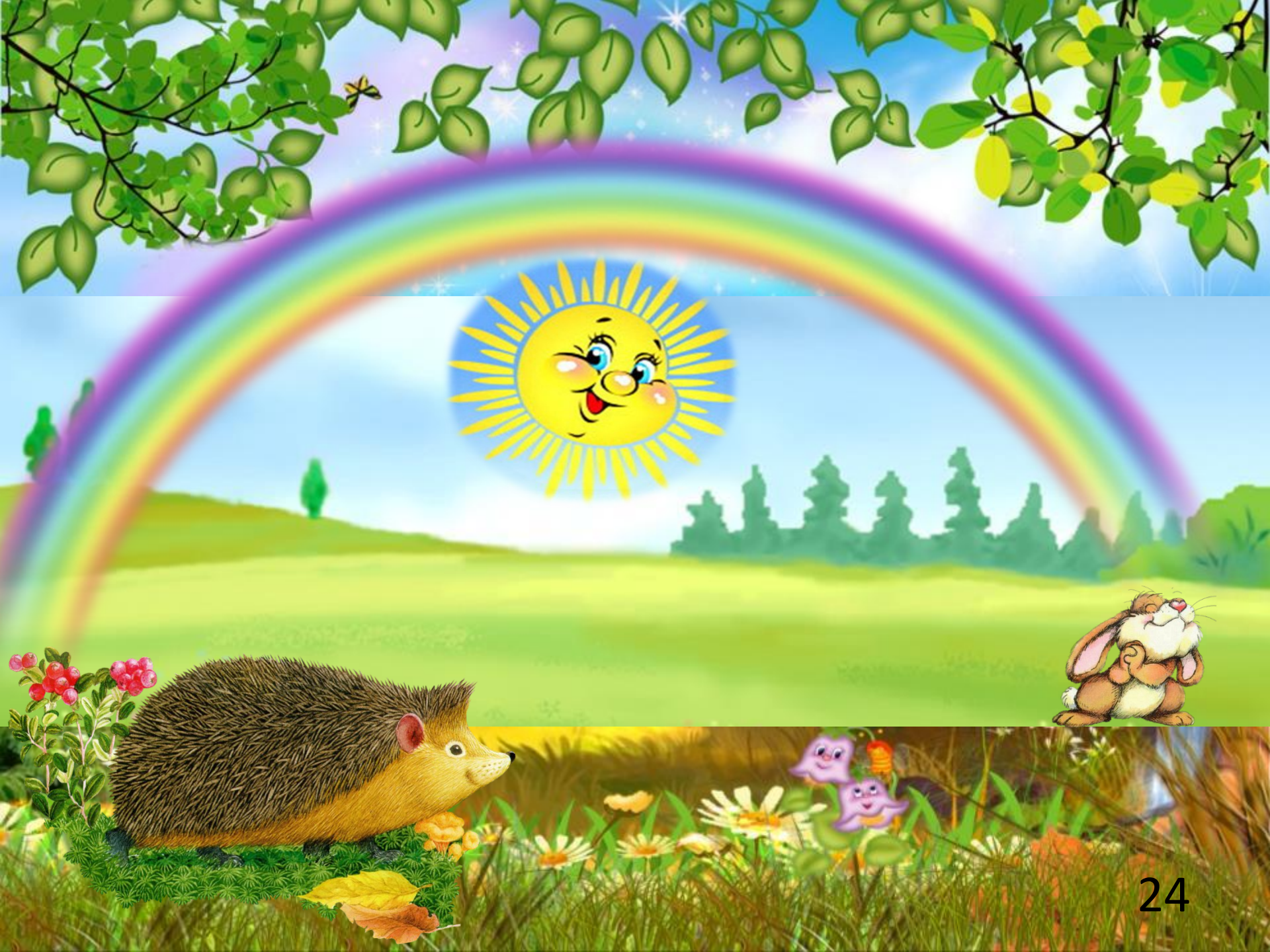

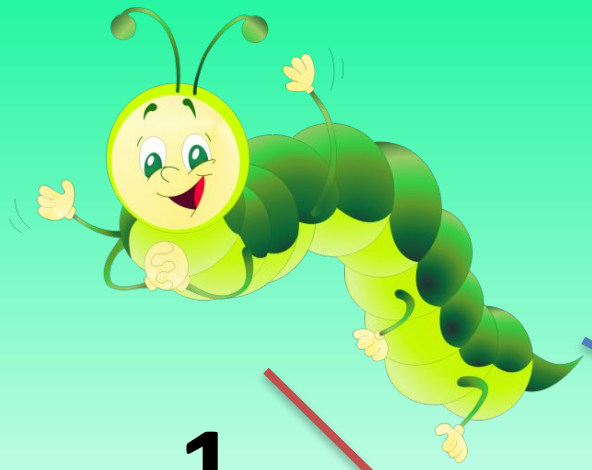

7+3

2

1

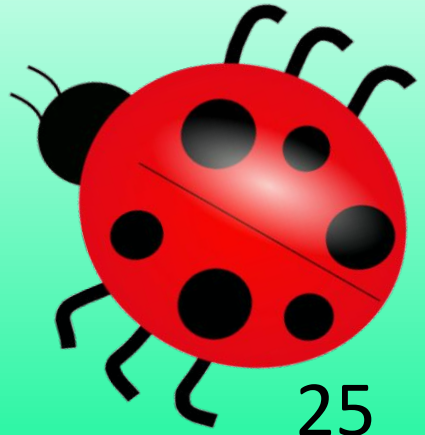

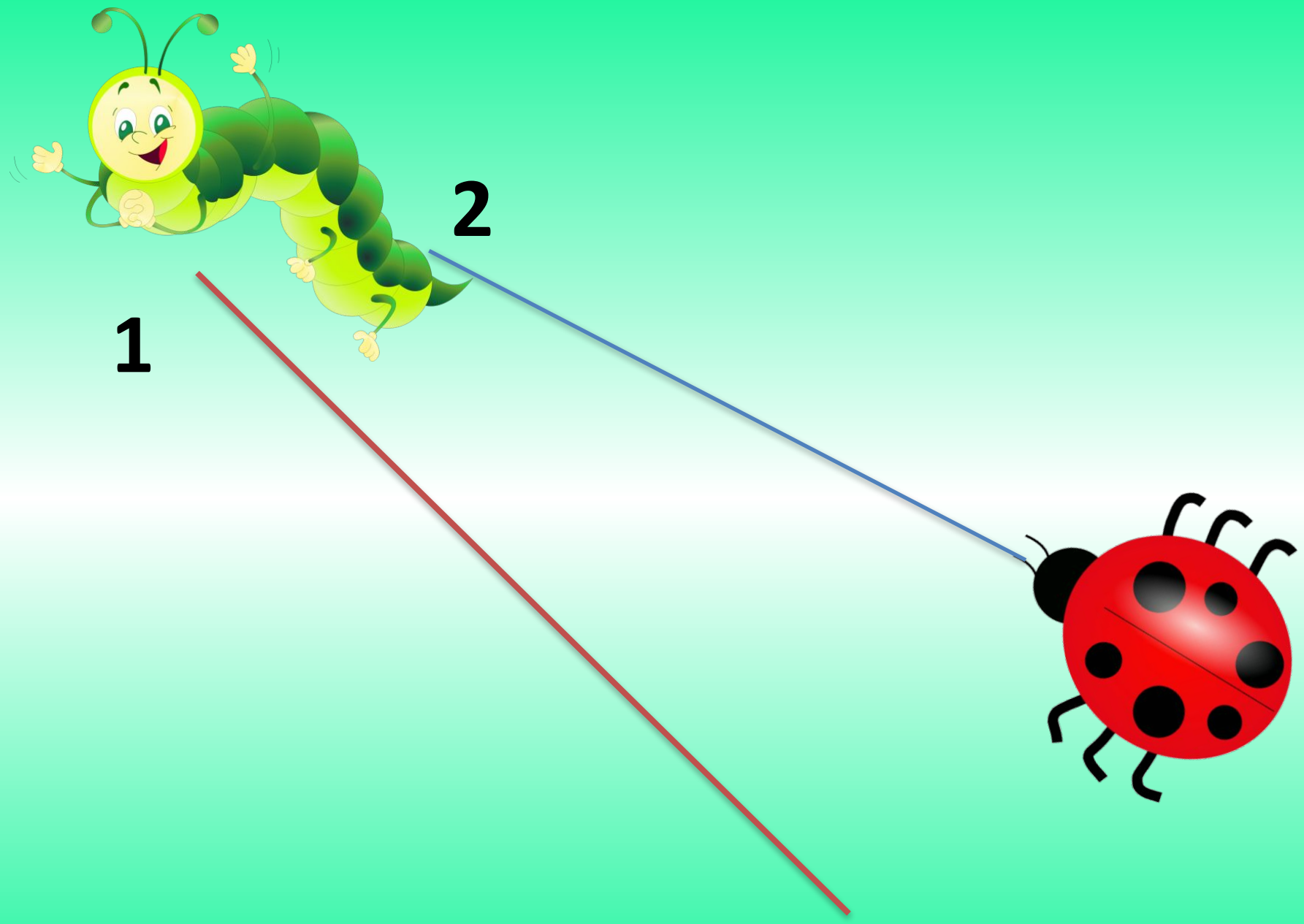
2
1

НАЗОВИ ГЕОМЕТРИЧЕСКИЕ ФИГУРЫ
КАКИЕ ФИГУРЫ ОТНОСЯТСЯ К МНОГОУГОЛЬНИКАМ?
СКОЛЬКО ЗДЕСЬ МНОГОУГОЛЬНИКОВ?

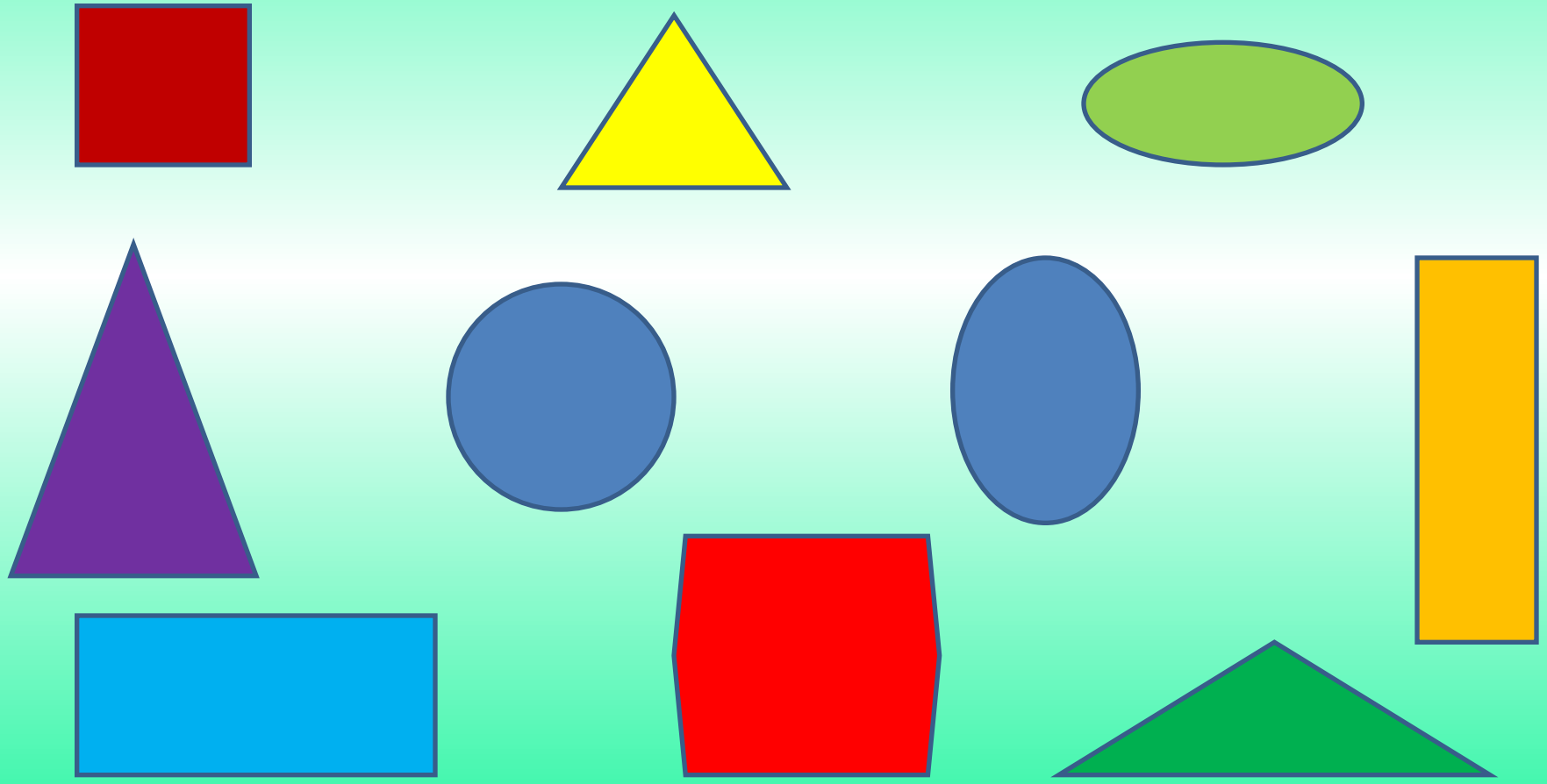

ЧЕМ ОТЛИЧАЮТСЯ КРУГ И ОВАЛ? ЧЕМ ОНИ ПОХОЖИ?

КАКАЯ ФИГУРА РАСПОЛОЖЕНА В ЦЕНТРЕ?
ГДЕ НАХОДИТСЯ ТРЕУГОЛЬНИК?
В ЛЕВОМ ВЕРХНЕМ УГЛУ НАХОДИТСЯ …
ПЯТИУГОЛЬНИК РАСПОЛОЖЕН В …

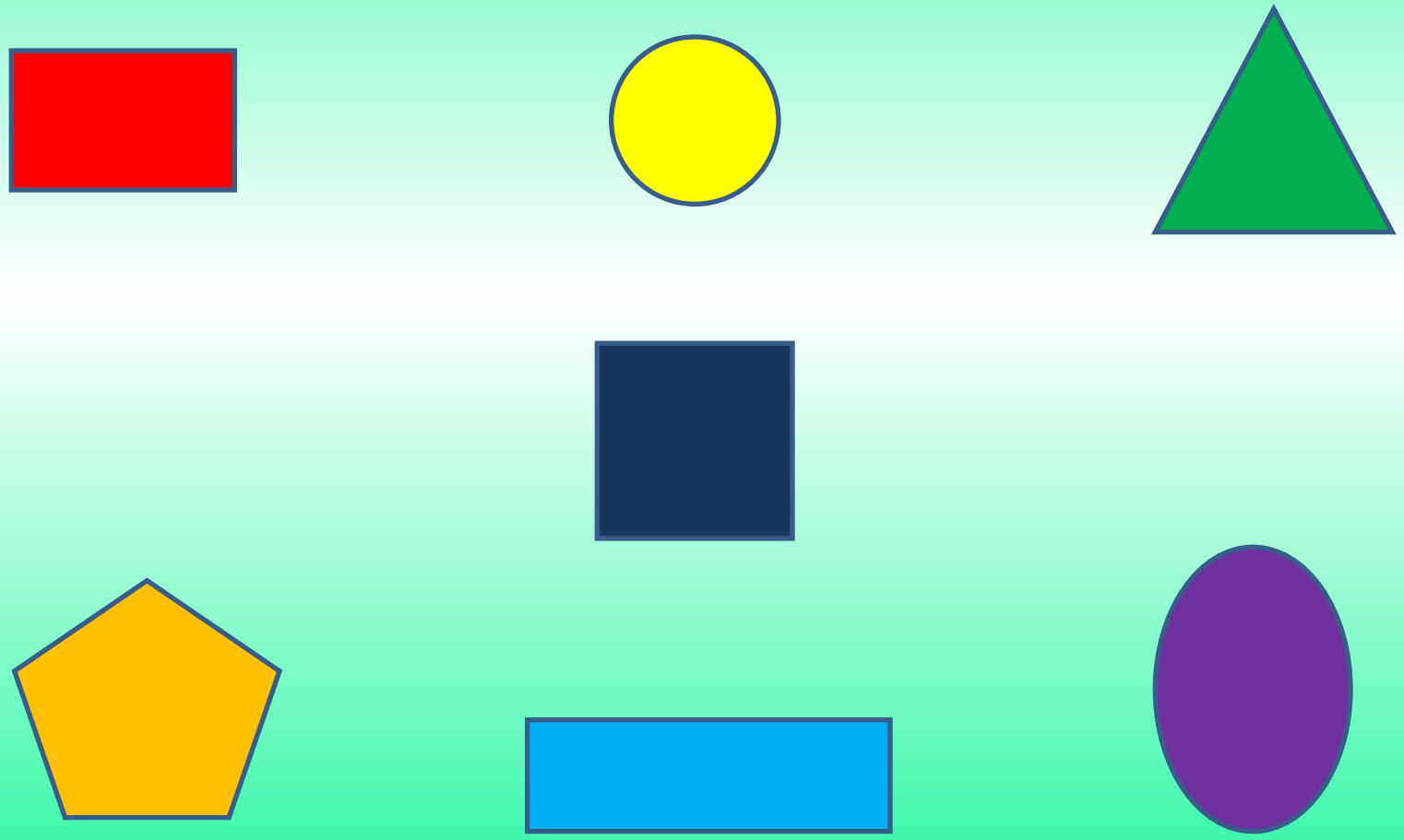

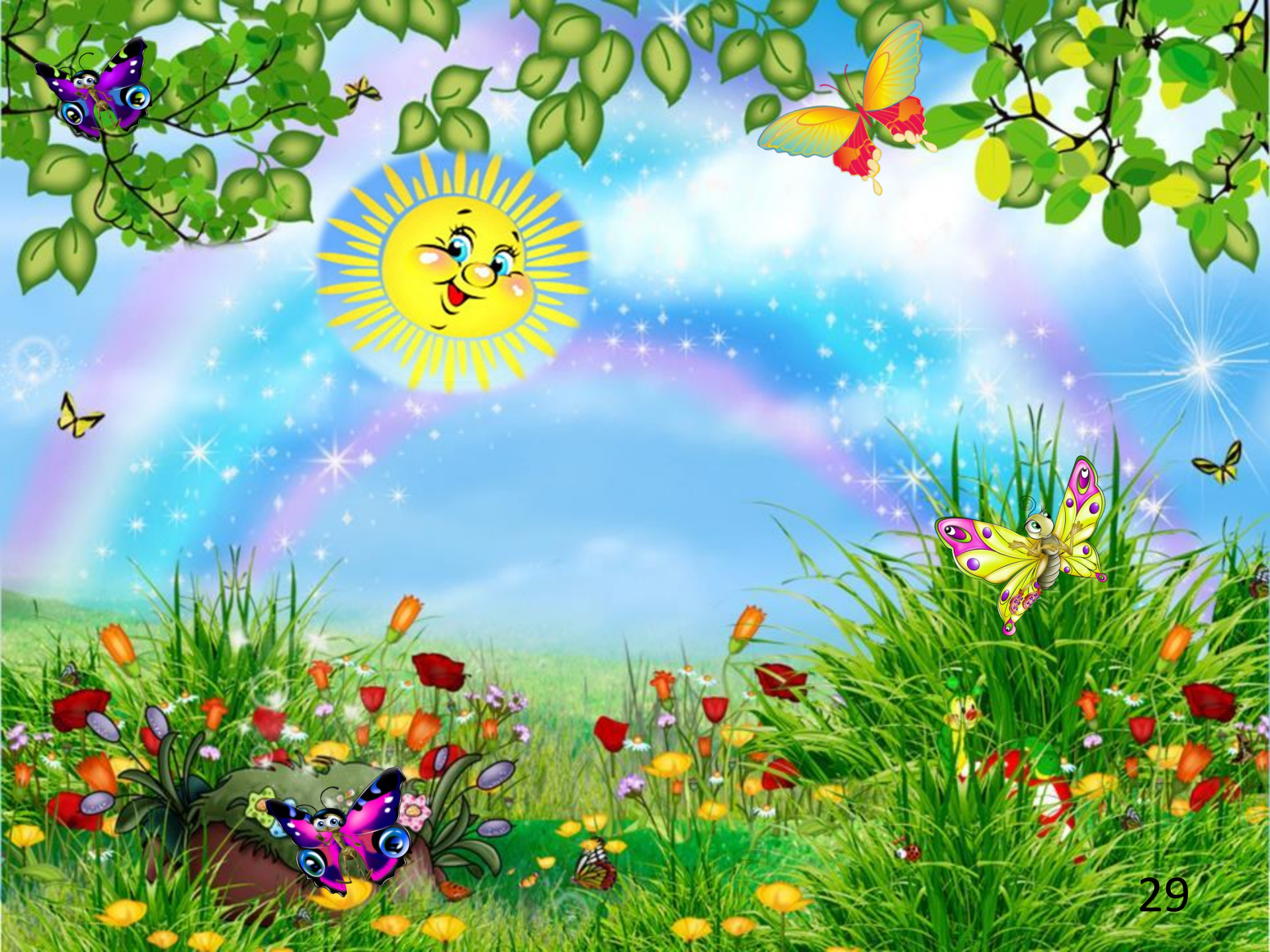

КАКОЙ ПРЯМОУГОЛЬНИК НАХОДИТСЯ ВНИЗУ?

ГДЕ КРУГОВ БОЛЬШЕ? СПРАВА ИЛИ СЛЕВА?

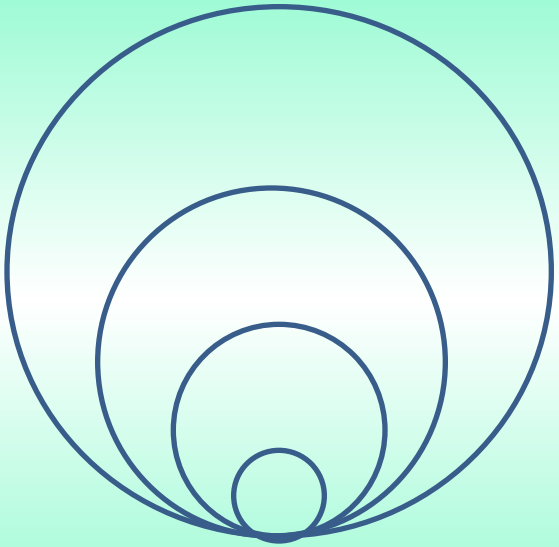

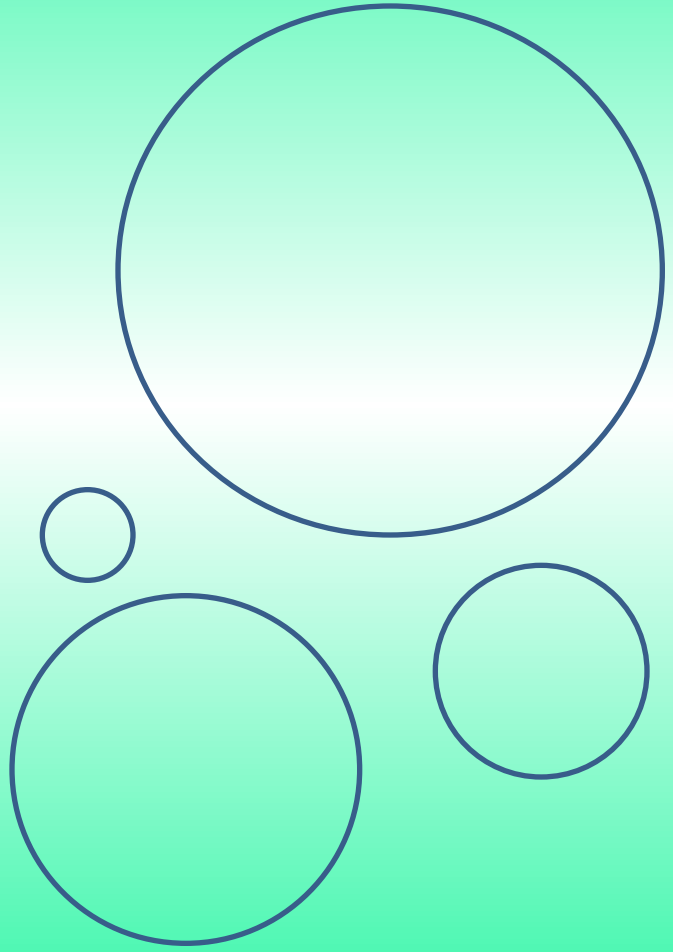

ПОСЧИТАЙ, СКОЛЬКО ЗДЕСЬ ТРЕУГОЛЬНИКОВ?

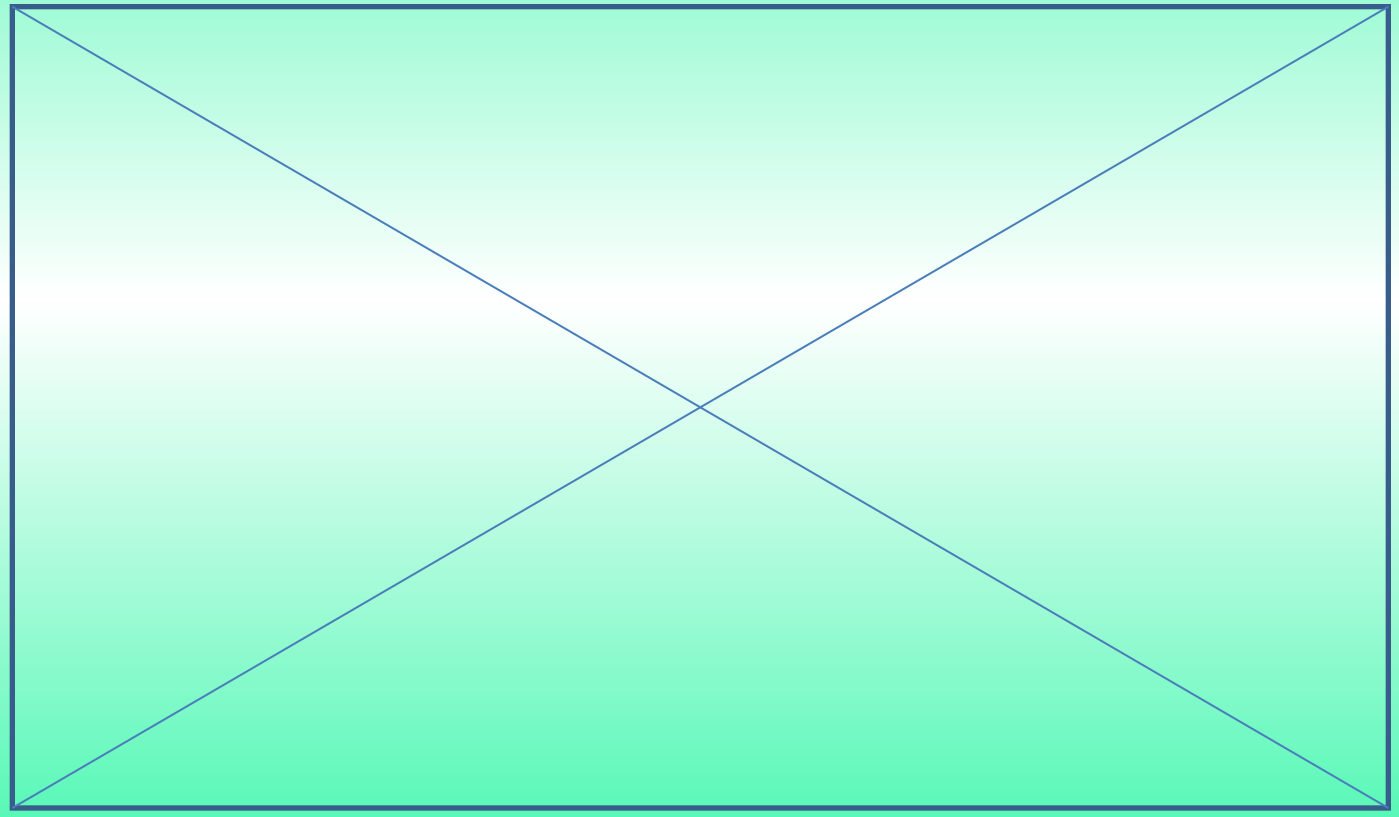

СКОЛЬКО ЗДЕСЬ КВАДРАТОВ?

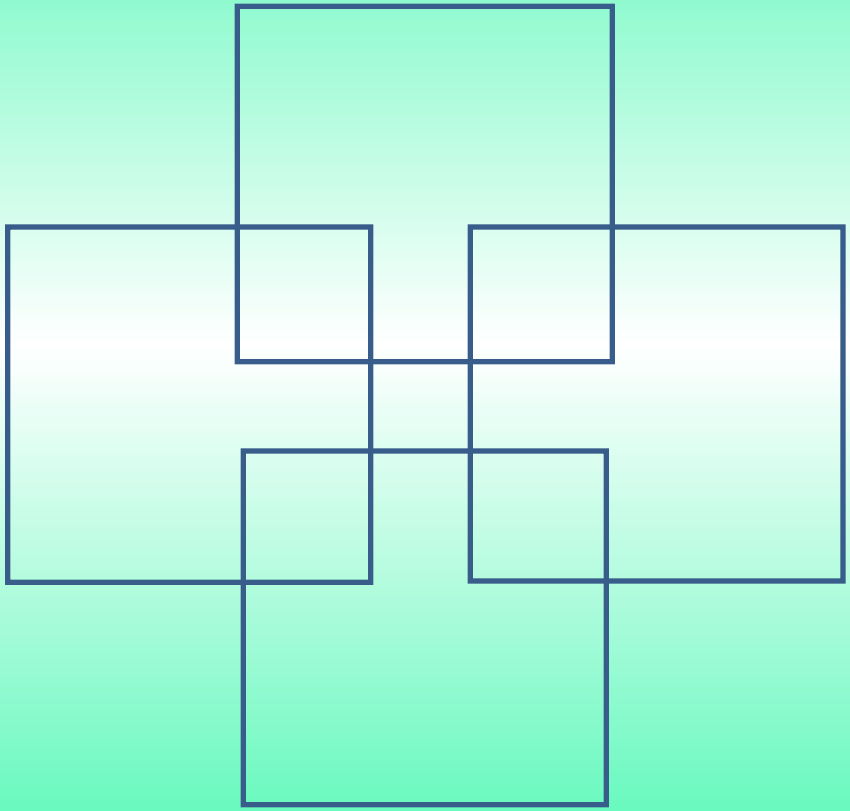

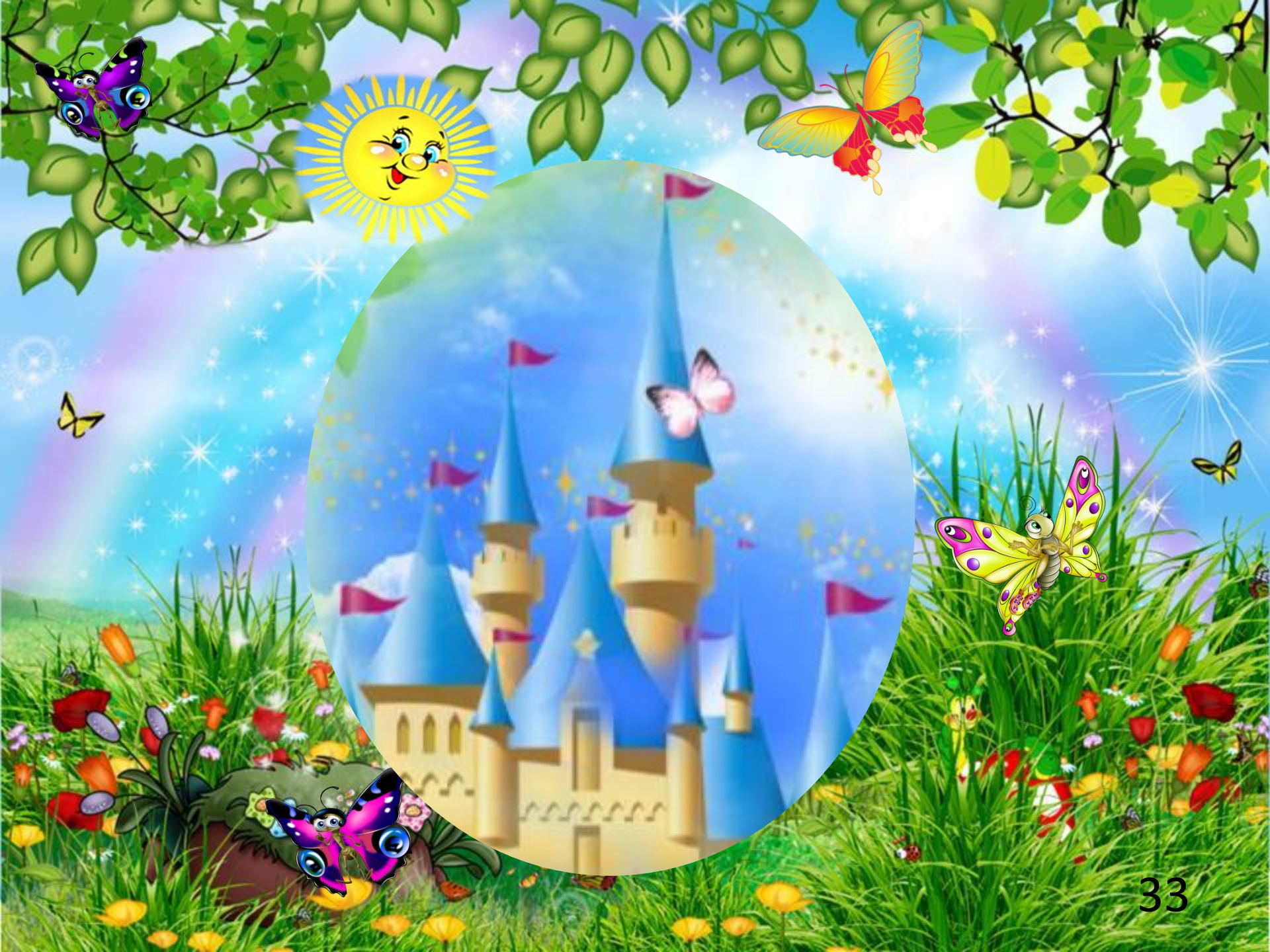

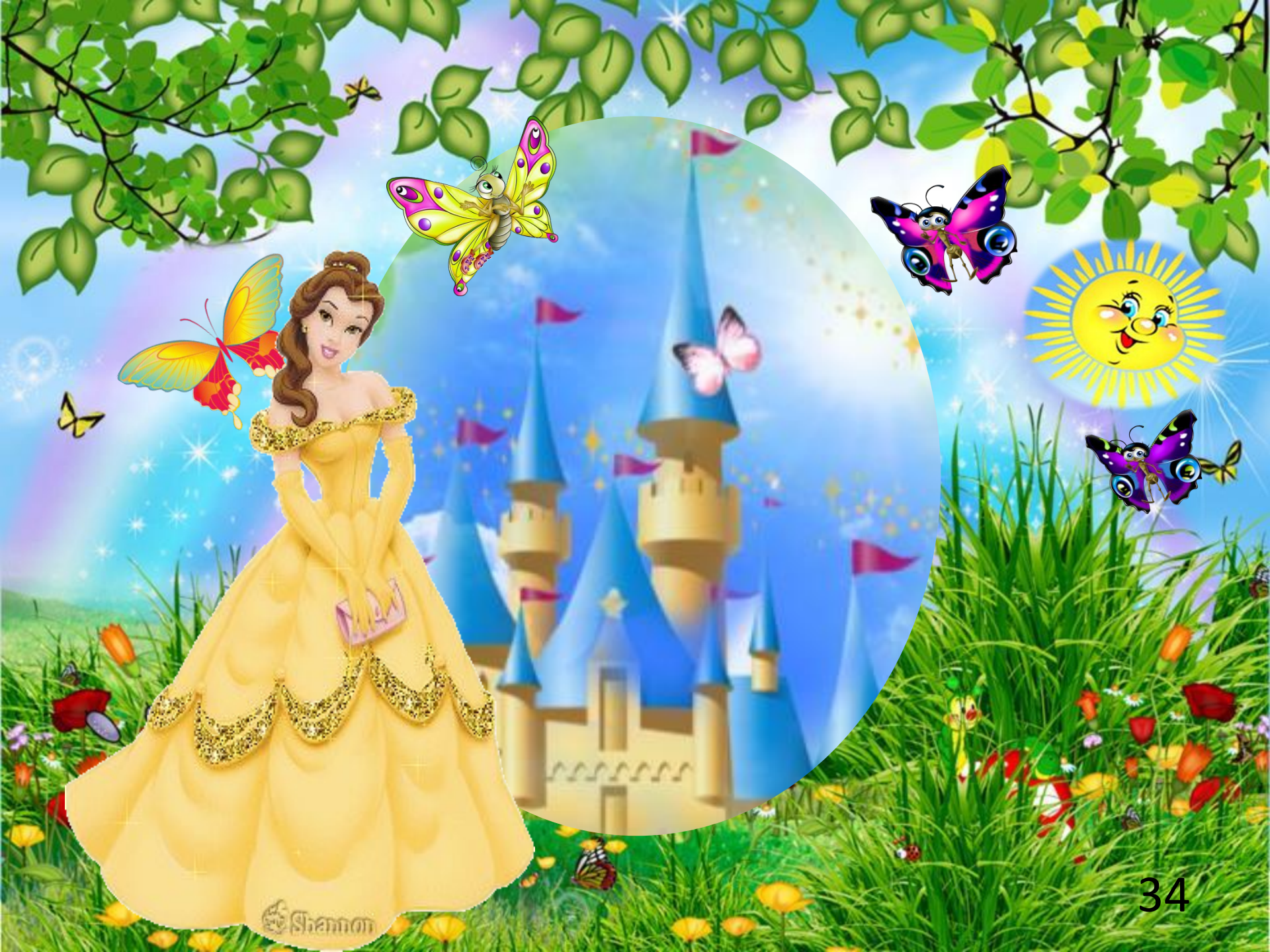
Shannon

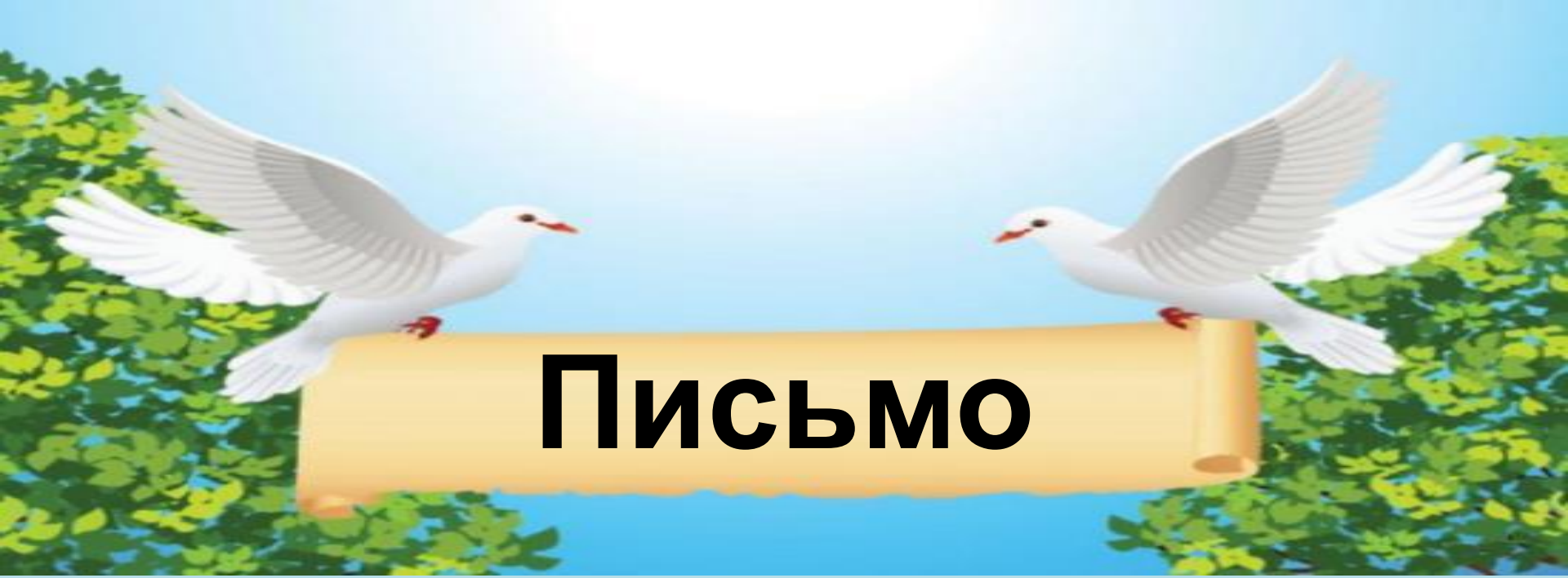

«Дорогие друзья!

Огромное вам спасибо за оказанную помощь! Вы прекрасно справились со всеми заданиями. Вы не просто спасли математическую страну, вы создали прекрасный замок, он стал лучше прежнего. В моем математическом царстве царит абсолютная точность и порядок. Вам, мои юные математики, в благодарность от всех жителей моей страны и от меня лично, вручаются золотые медали с надписью «Юному математику»!

Ваш друг Царица Математика