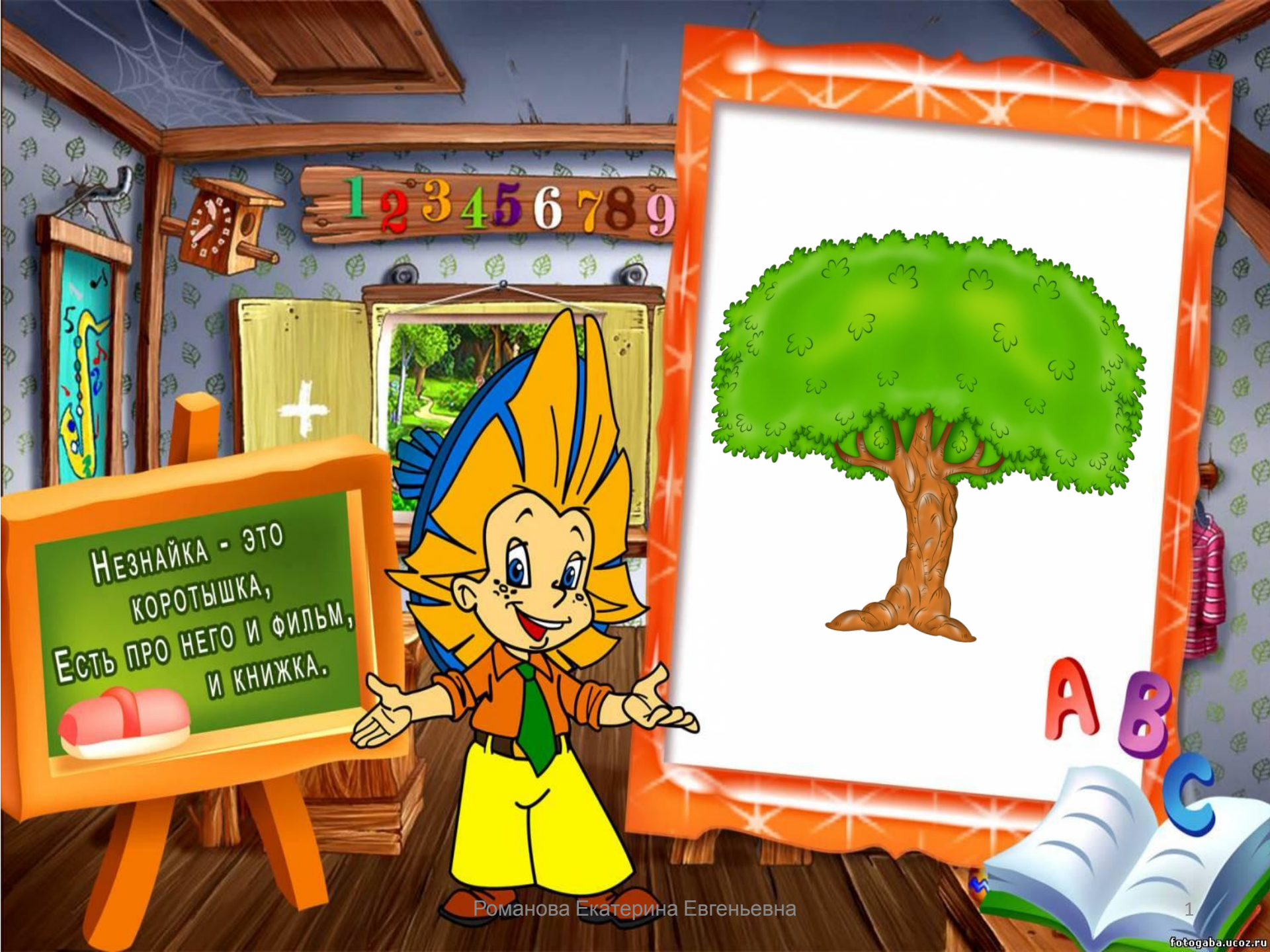

fotogaba.ucoz.ru

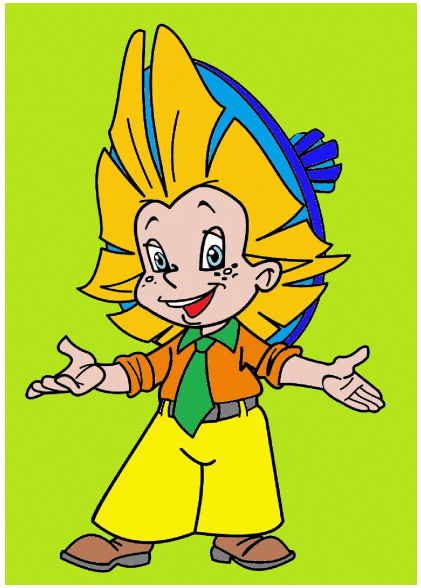

Д И Л Н А

С А В Р Е Н И Е Н

И З Е М Р Е Н И Е

Тема урока:

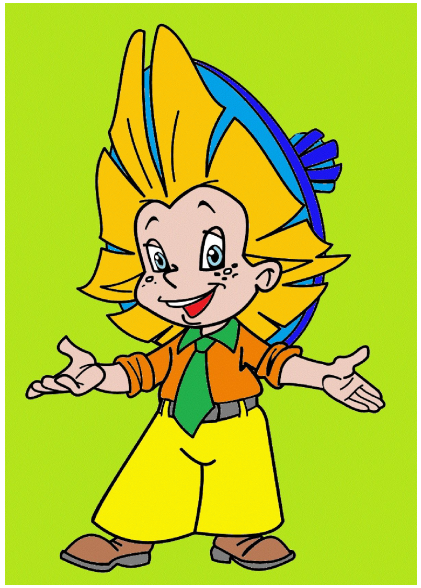

Д Л И Н А

С Р А В Н Е Н И Е

И З М Е Р Е Н И Е

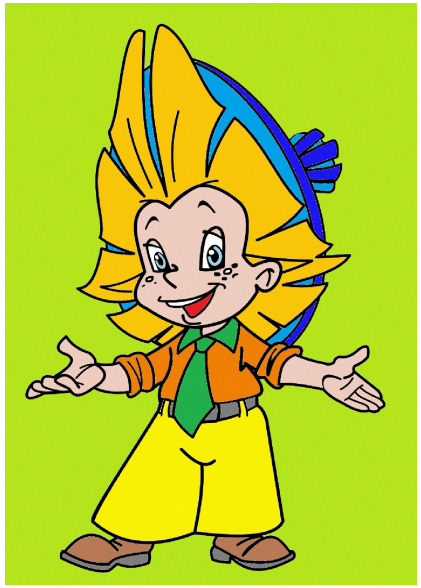

43+2

43+2 = 45

78 - 2

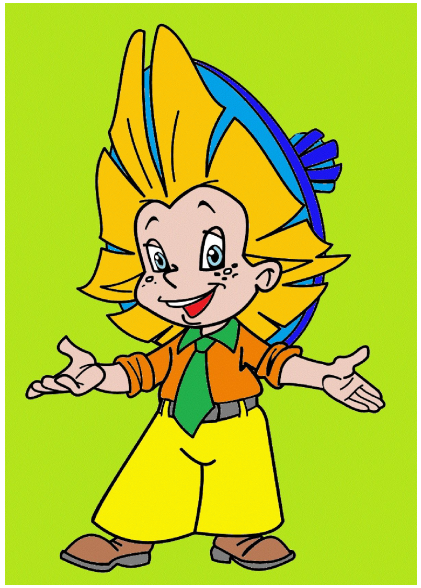

78-2 = 76

95 - 3

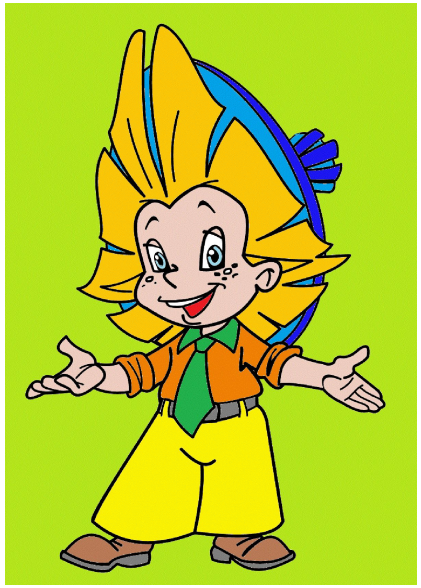

95-3 = 92

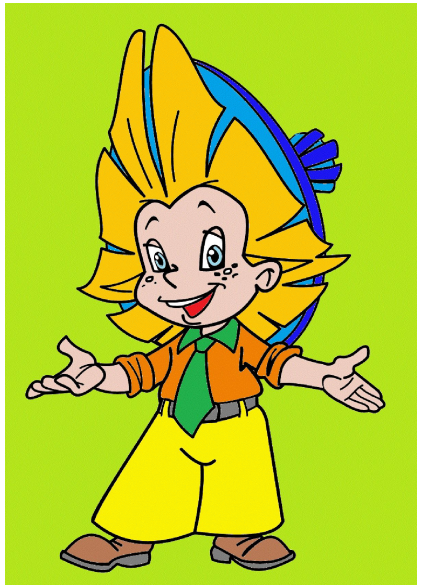

64 + 2

64+2 = 66

89 - 6

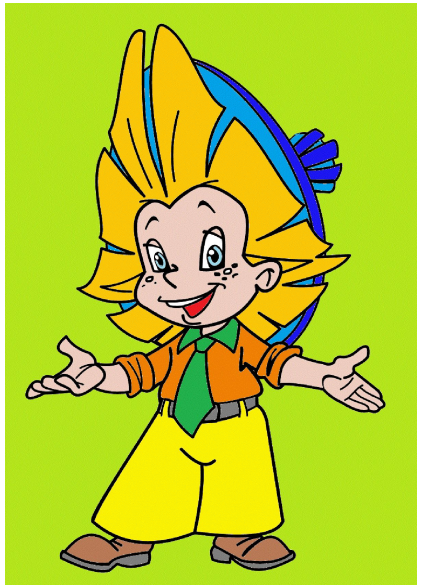

89-6 = 83

78 - 4

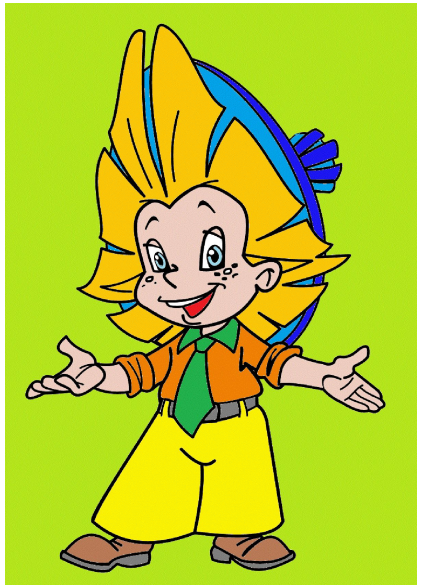

78-4 = 74

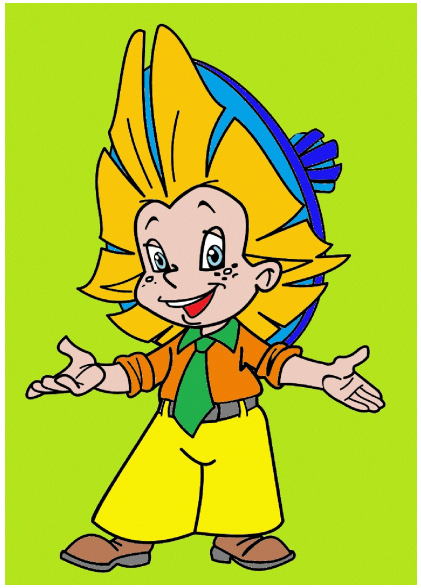

43+5

43+5 = 48

55 + 4

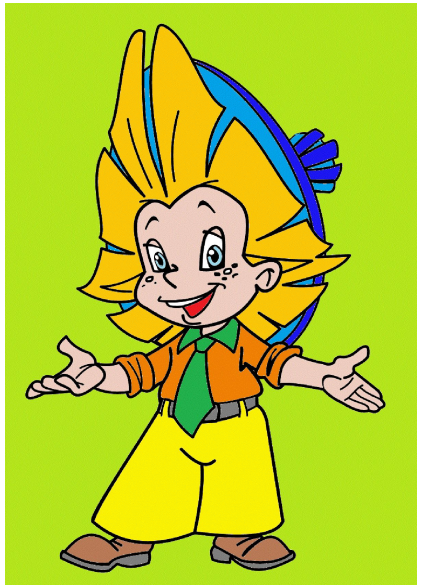

55+4 = 59

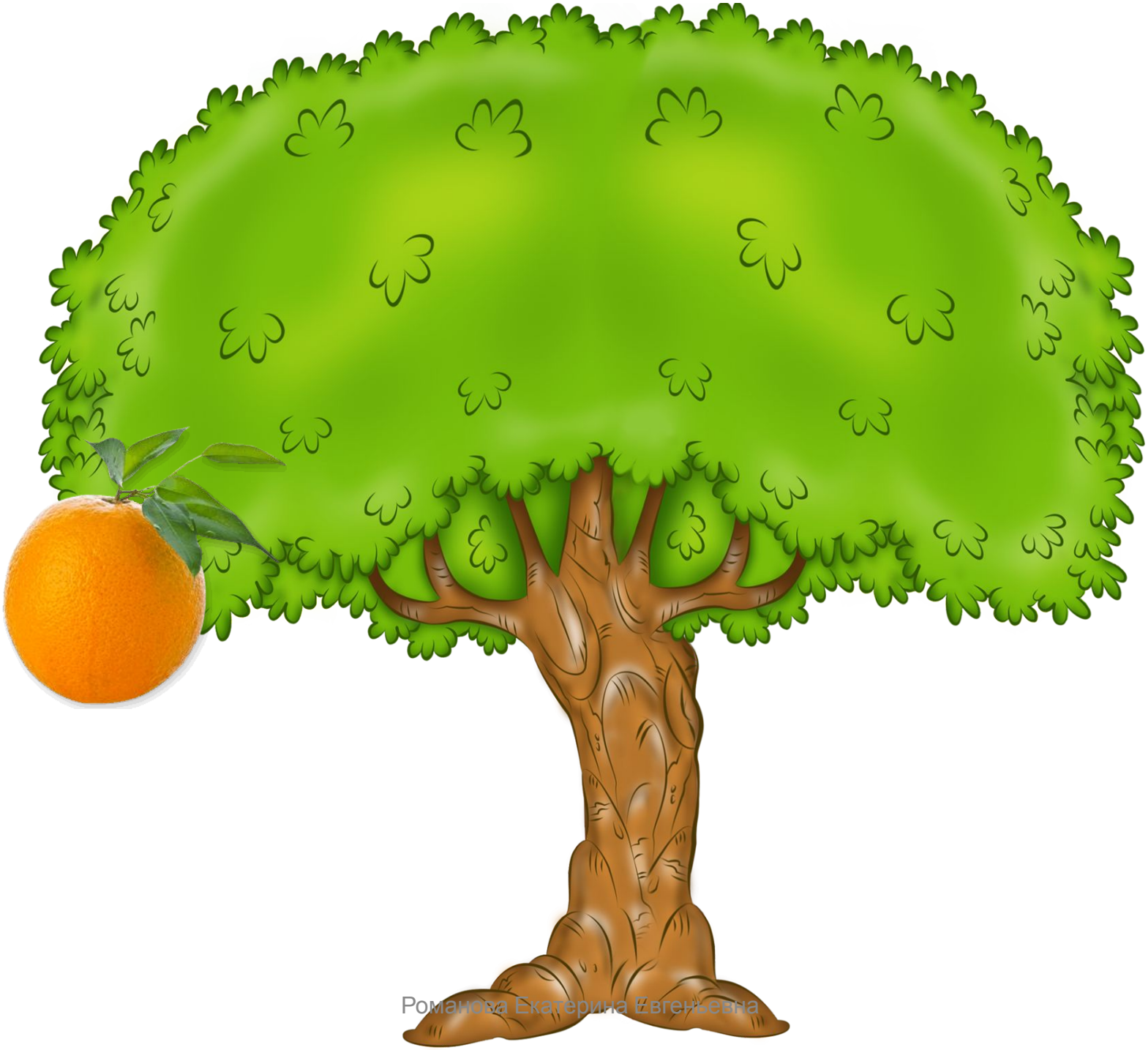

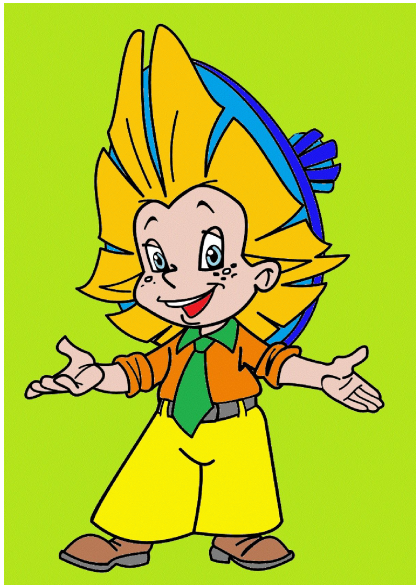

А Р У Ш Г

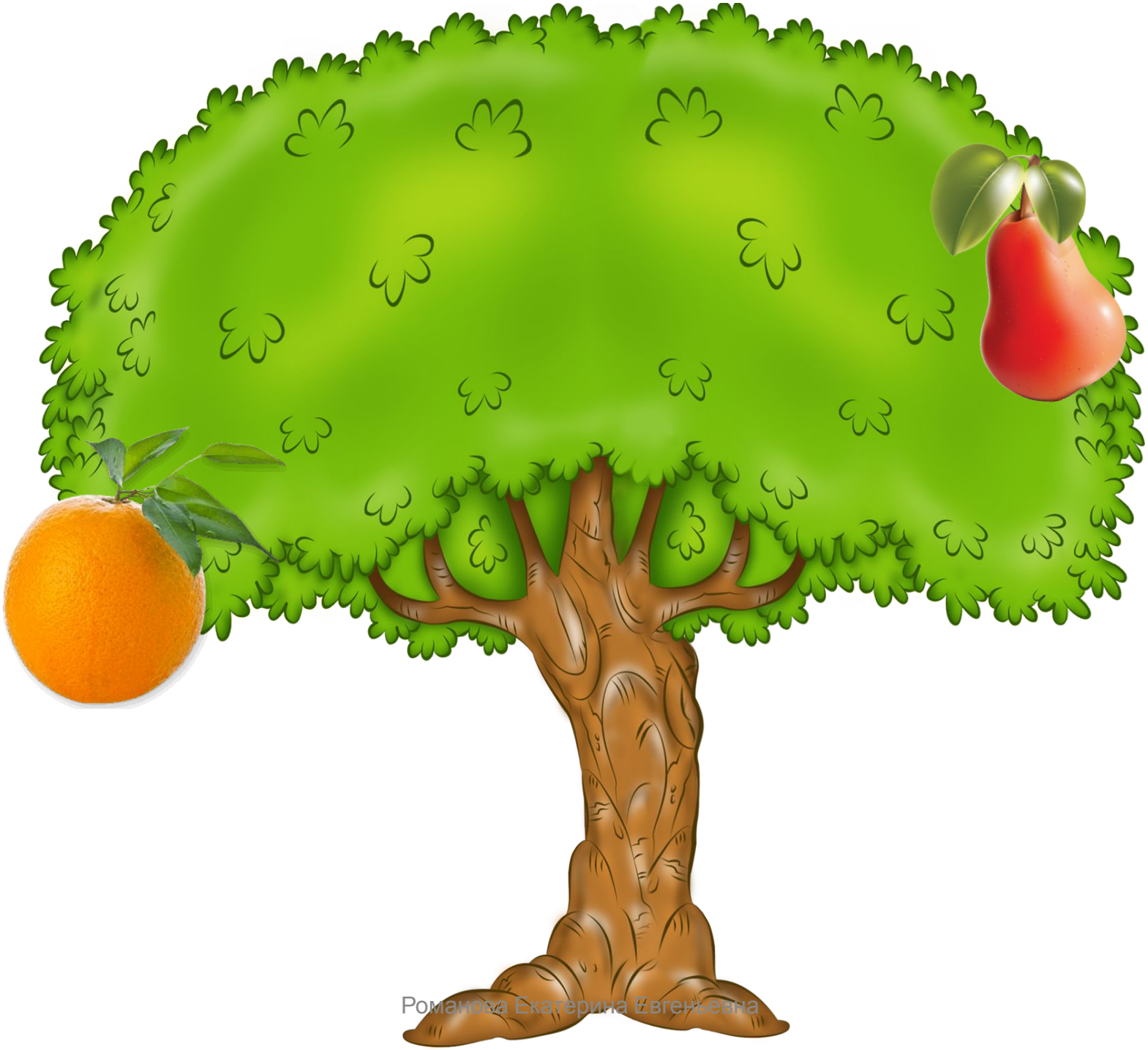

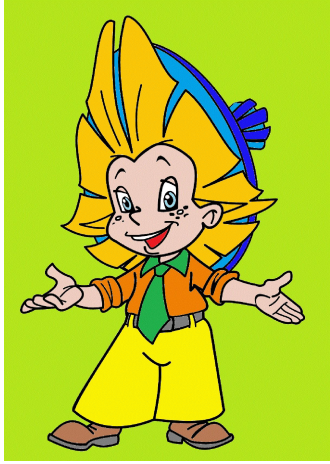

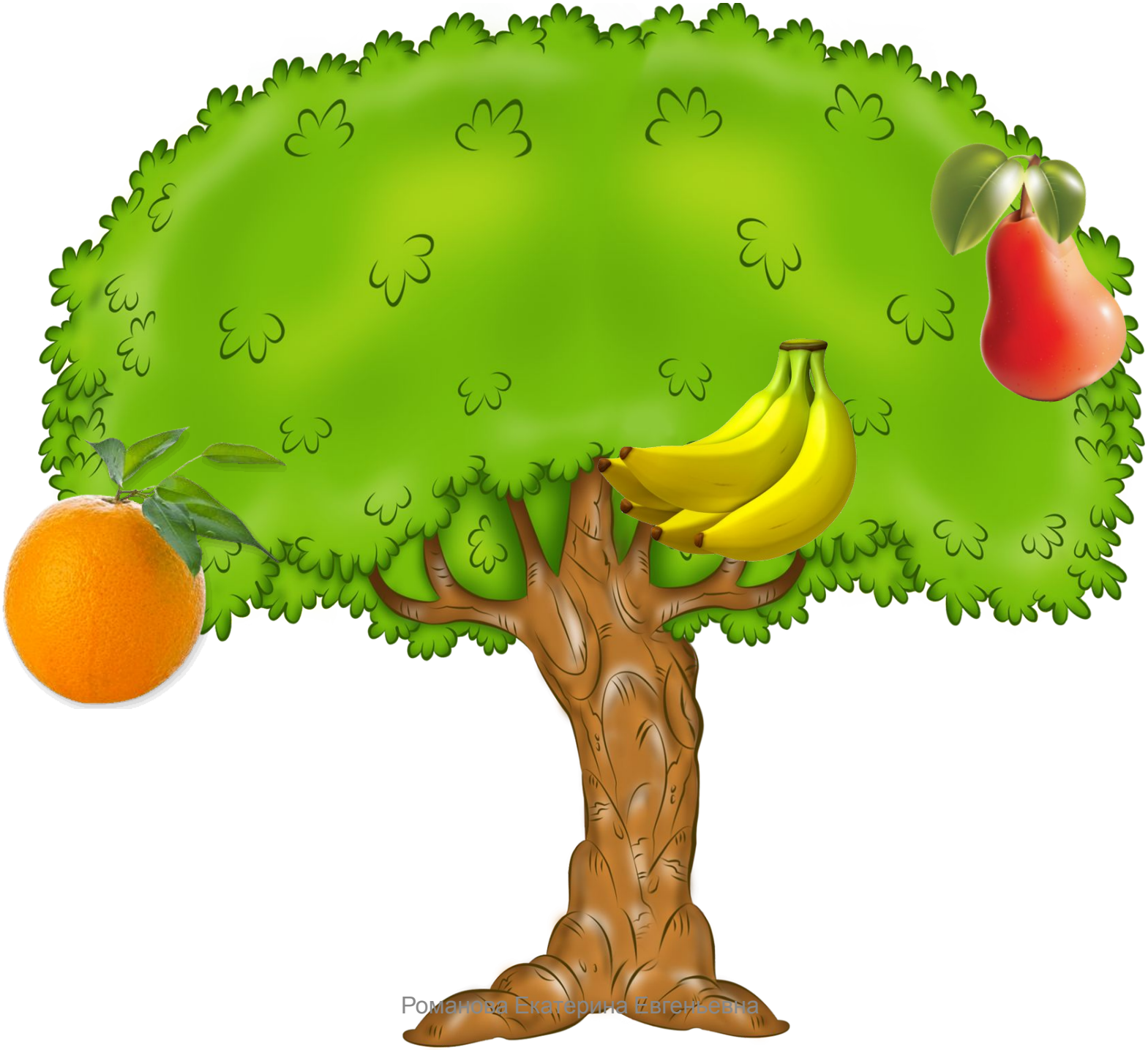

Задание: Найди правило, по которому составлен ряд чисел.

1) 30, 32, 34, 36, 38, 40, 42

2) 19, 39, 29, 49, 39, 59, 49

3) 12, 42, 22, 52, 32, 62, 42

Задание:

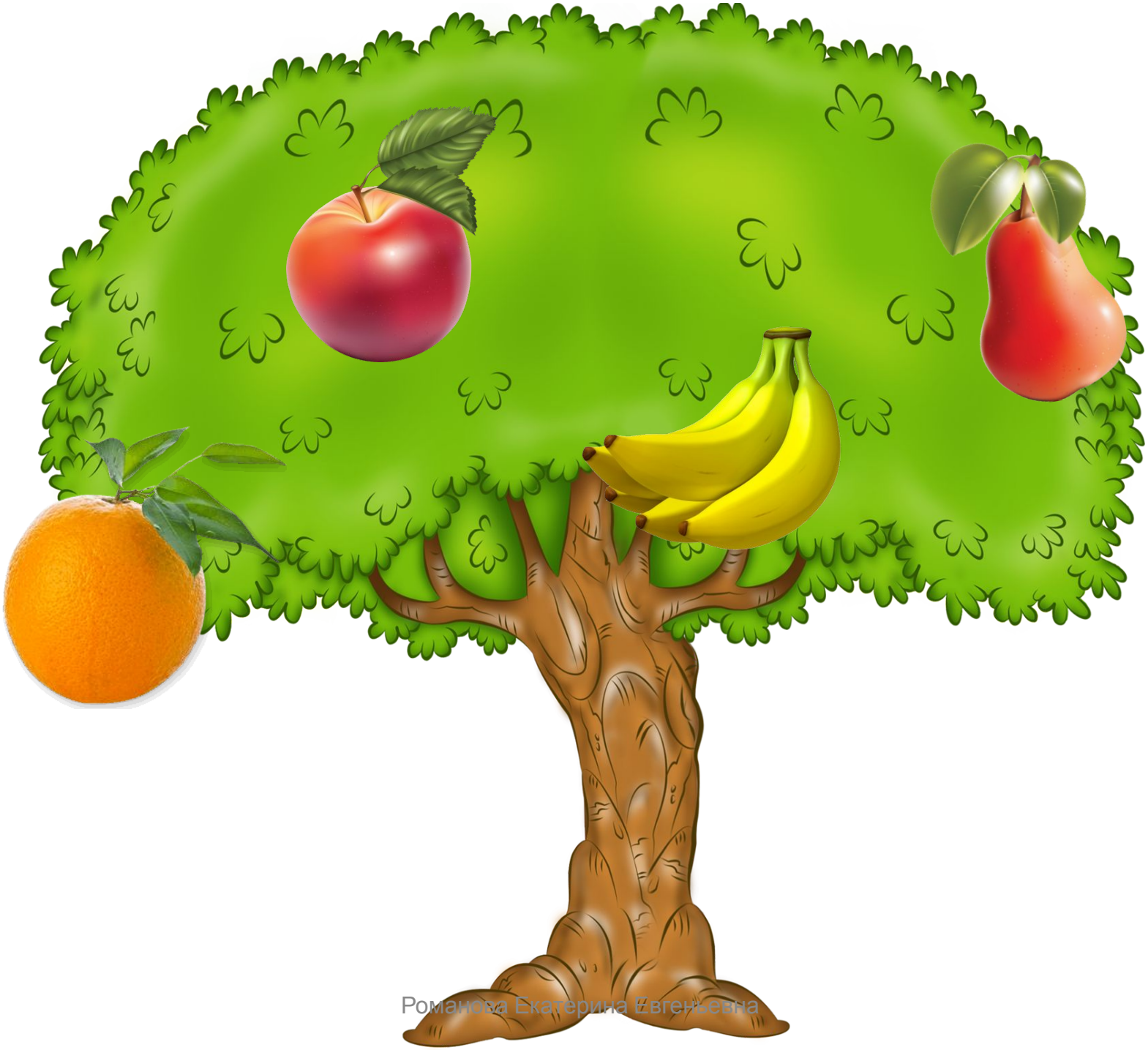

Длина одного отрезка - 4 см, другого – 8 см.

Начерти отрезок, длина которого равна:

1) Сумме длин этих отрезков;
2) Разности длин этих отрезков.

- Больше всего мне понравилось…

  (было легко…)

- Было трудно, но думаю, что справился с …

- Я не понял …

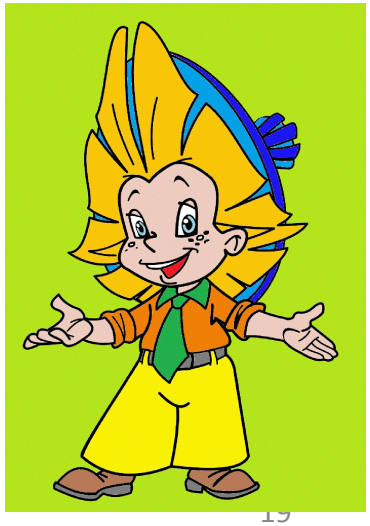

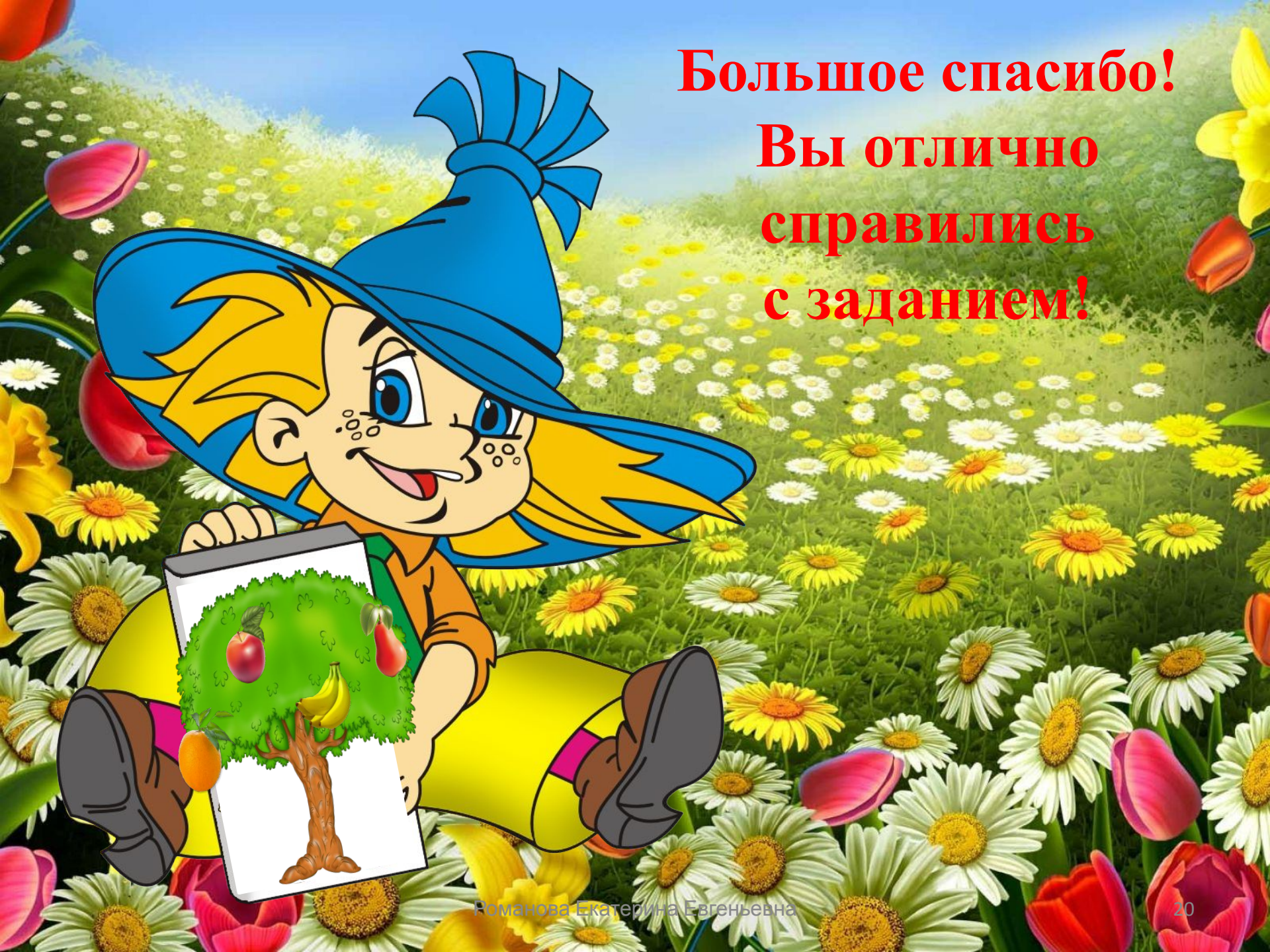
Большое спасибо!
Вы отлично
справились
с заданием!