ЗАДАНИЯ НА ЛОГИКУ

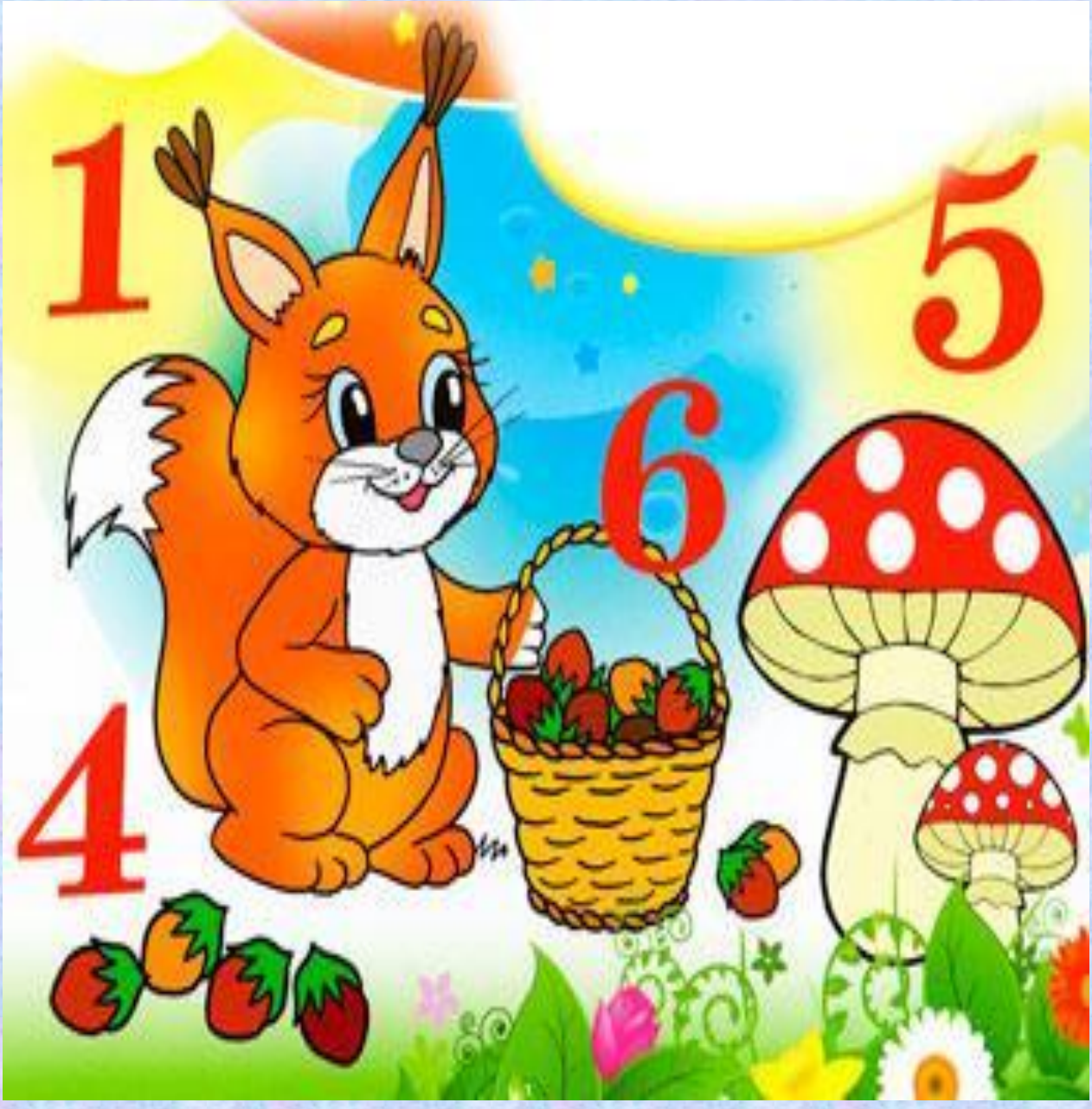

Тема: Геометрические фигуры

1.

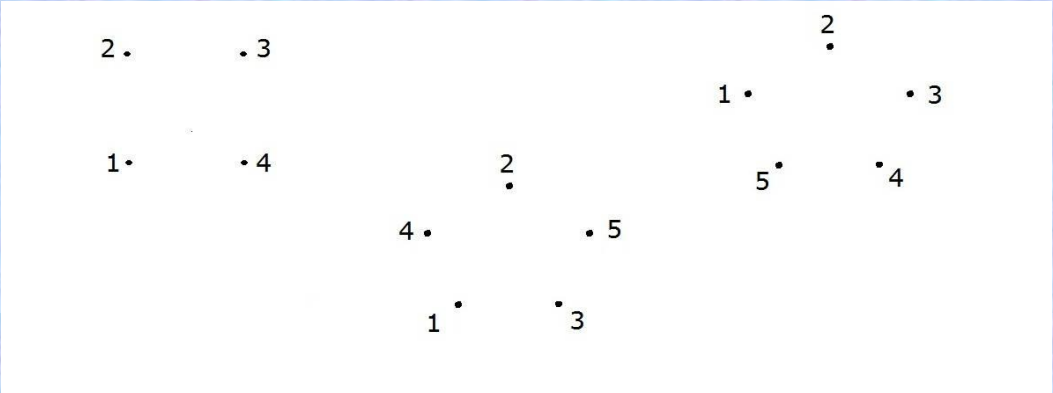

Задание
Соедини цифры по порядку

2.

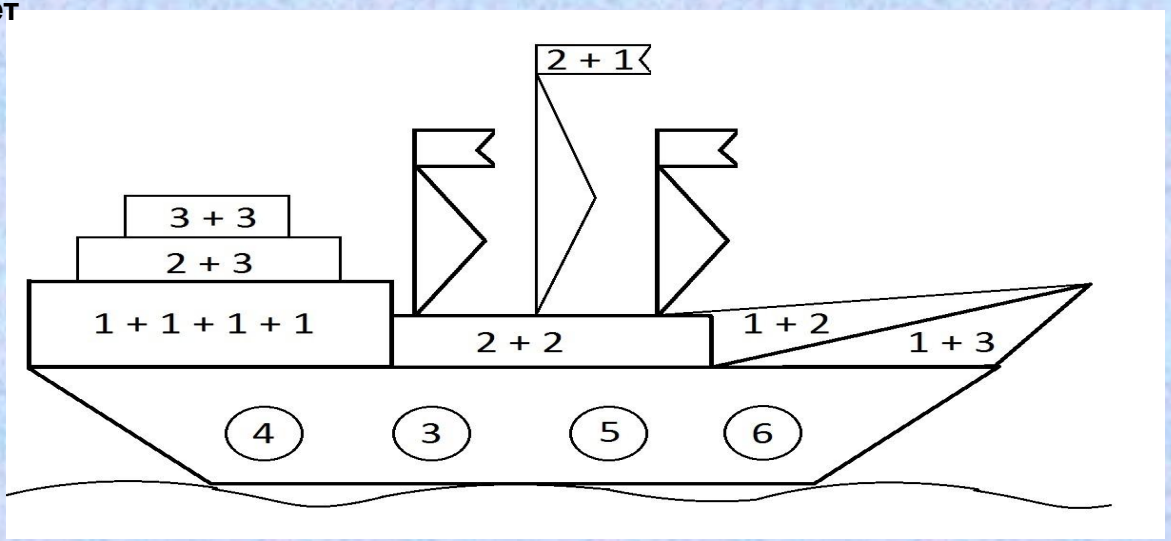

Задание
Помоги капитану посчитать сколько грузов он везет

3.

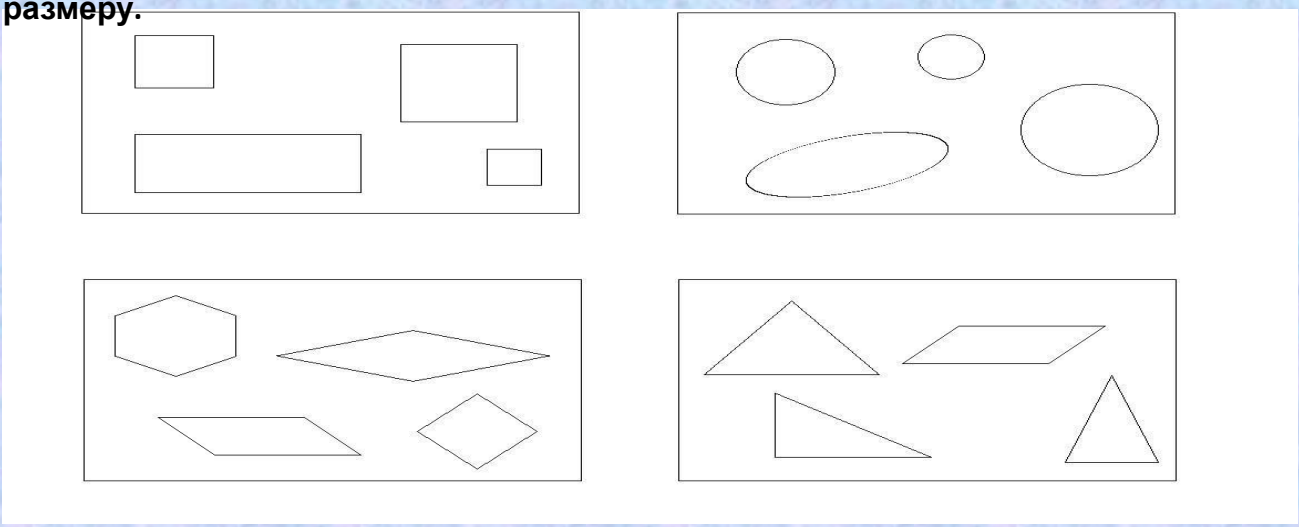

Задание
Помоги фигурам сгруппироваться по цвету, форме, по размеру.

- **4.**

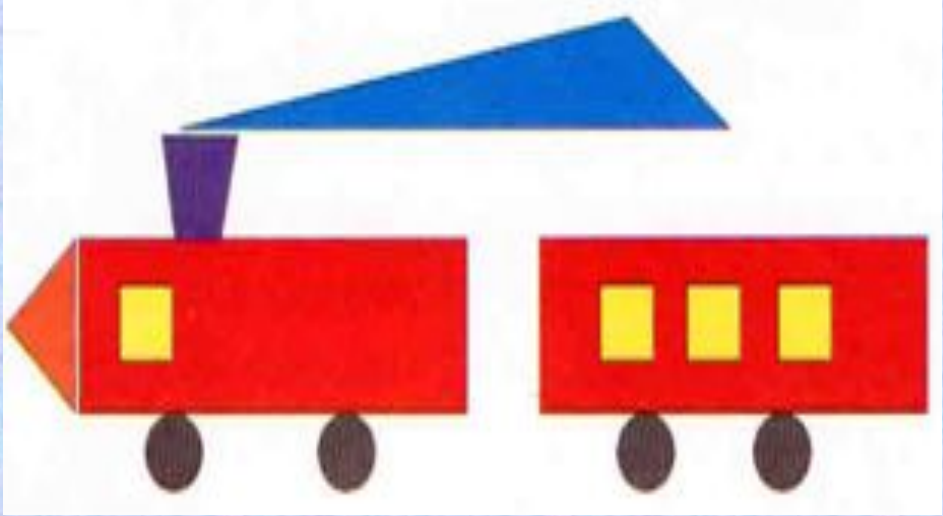

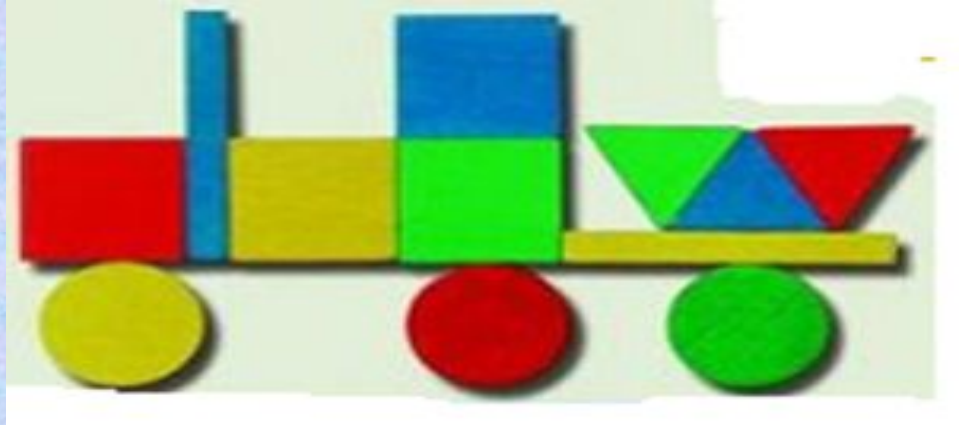

Задание
- **Их каких геометрических фигур построен паровоз, тележка**

5.

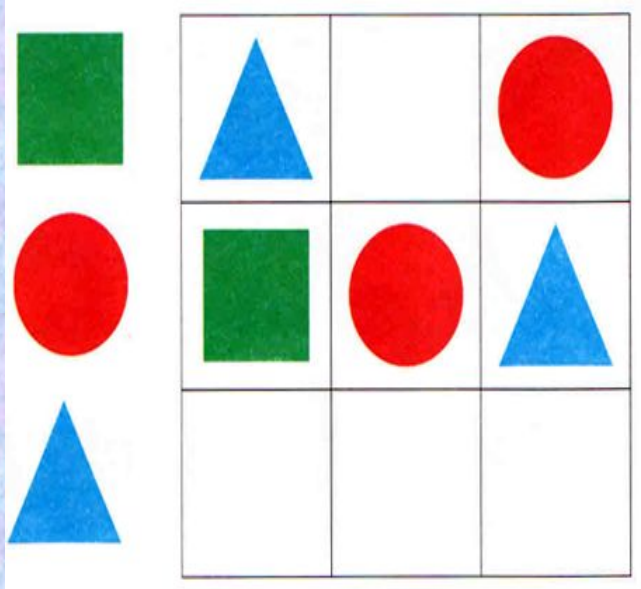

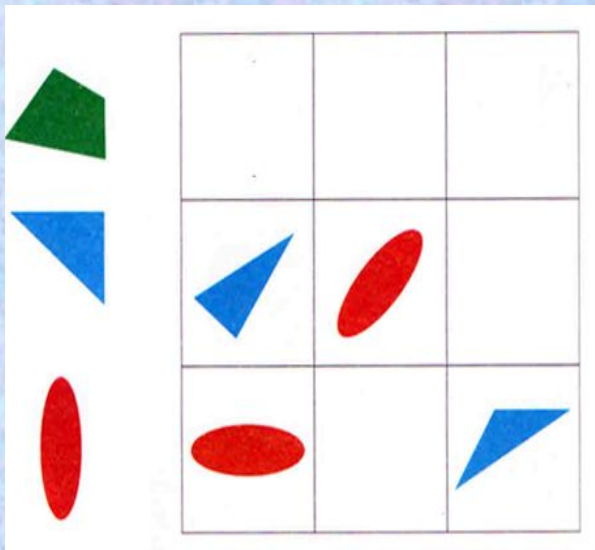

Задание
Заполни таблицу

Математические загадки.

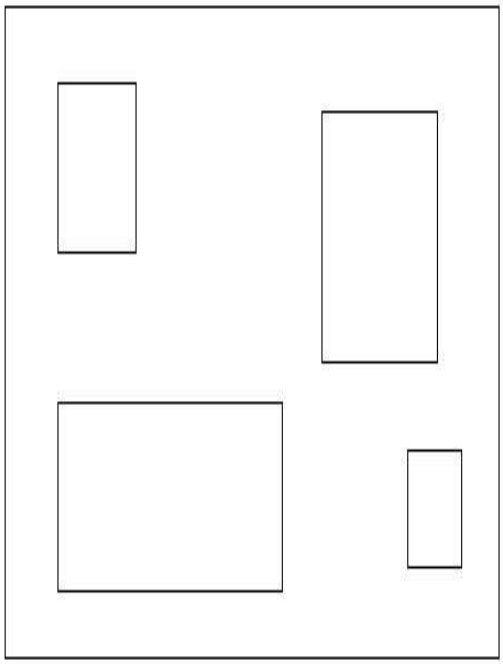

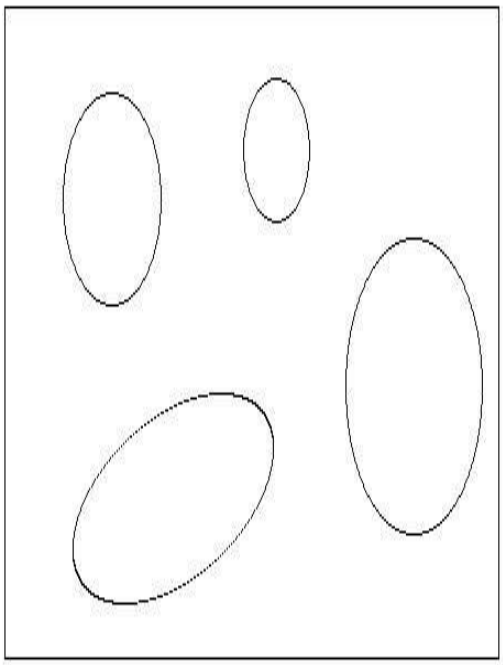

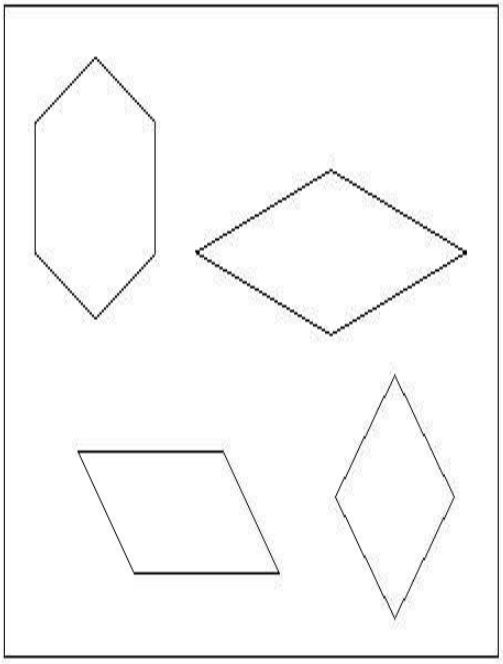

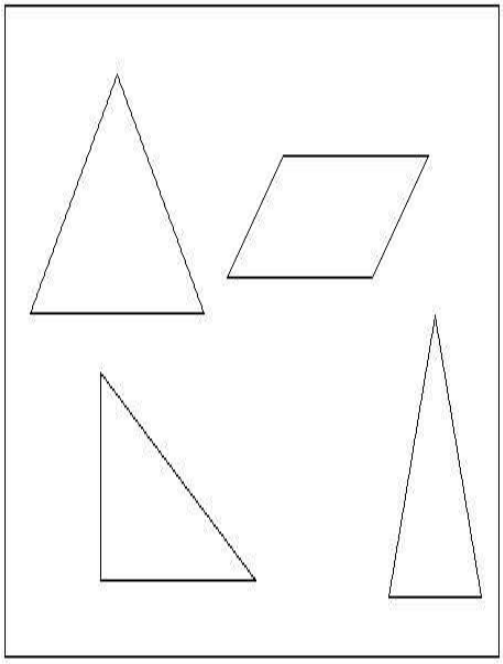

1 задание Найди лишнее и объясни

3 задание Назови соседей чисел

1, 3, 5, 7, 9, 2, 4, 6, 8, 10.

- **4 задание Знаете ли вы дни недели?**

•Сколько дней в неделе?
•Назовите первый день недели?
•Следующий за ним день недели?
•Как называется следующий за вторником день недели?
•Какой он по счёту?
•Как называется день недели между четвергом и субботой?

5 задание Математические загадки

1.- Раз к зайчонку на обед
Прискакал дружок сосед.
На пенёк зайчата сели
И по две морковки съели.
Кто считать, ребята, ловок?
Сколько съедено морковок?

2.Ёжик по лесу шёл
На обед грибы нашёл:
Два - под берёзой,
Один у осины
Сколько их будет в плетёной корзине?

3.Вышла курочка гулять Забрала своих цыплят
Семь бежали впереди Три остались позади.
Беспокоится их мать И не может посчитать.
Сосчитайте-ка, ребята, Сколько было всех цыплят?

4.Шесть весёлых медвежат
За малиной в лес спешат
Но один малыш устал
От товарищей отстал.
А теперь ответ найди

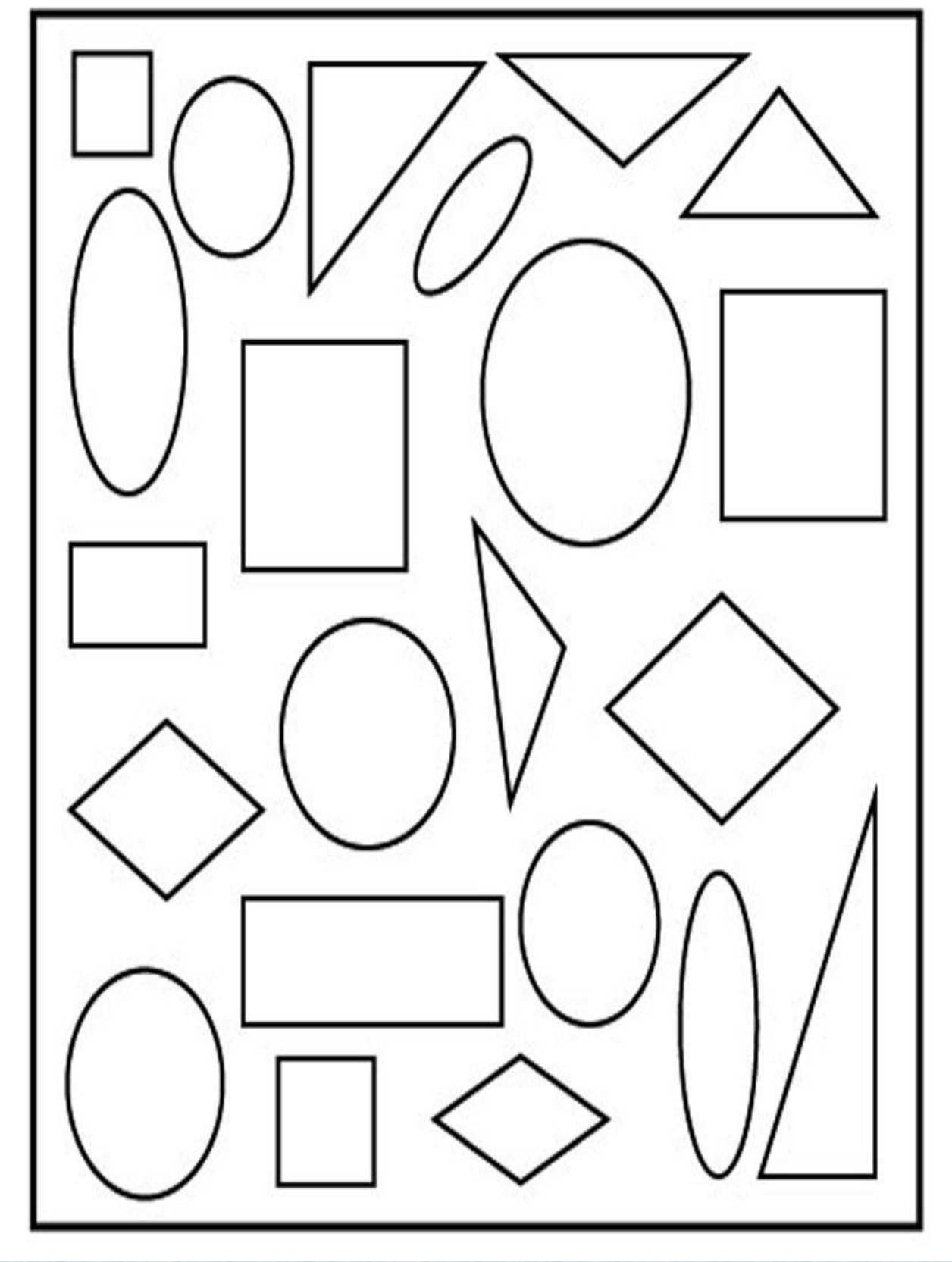

1задание Посчитай сколько геометрических фигур?
Здесь квадратов сколько?
про круги мы не забыли?
треугольников?

Посчитай количество фигур в треугольнике, квадрате, овале, прямоугольнике и впиши результаты в соответствующие клетки.

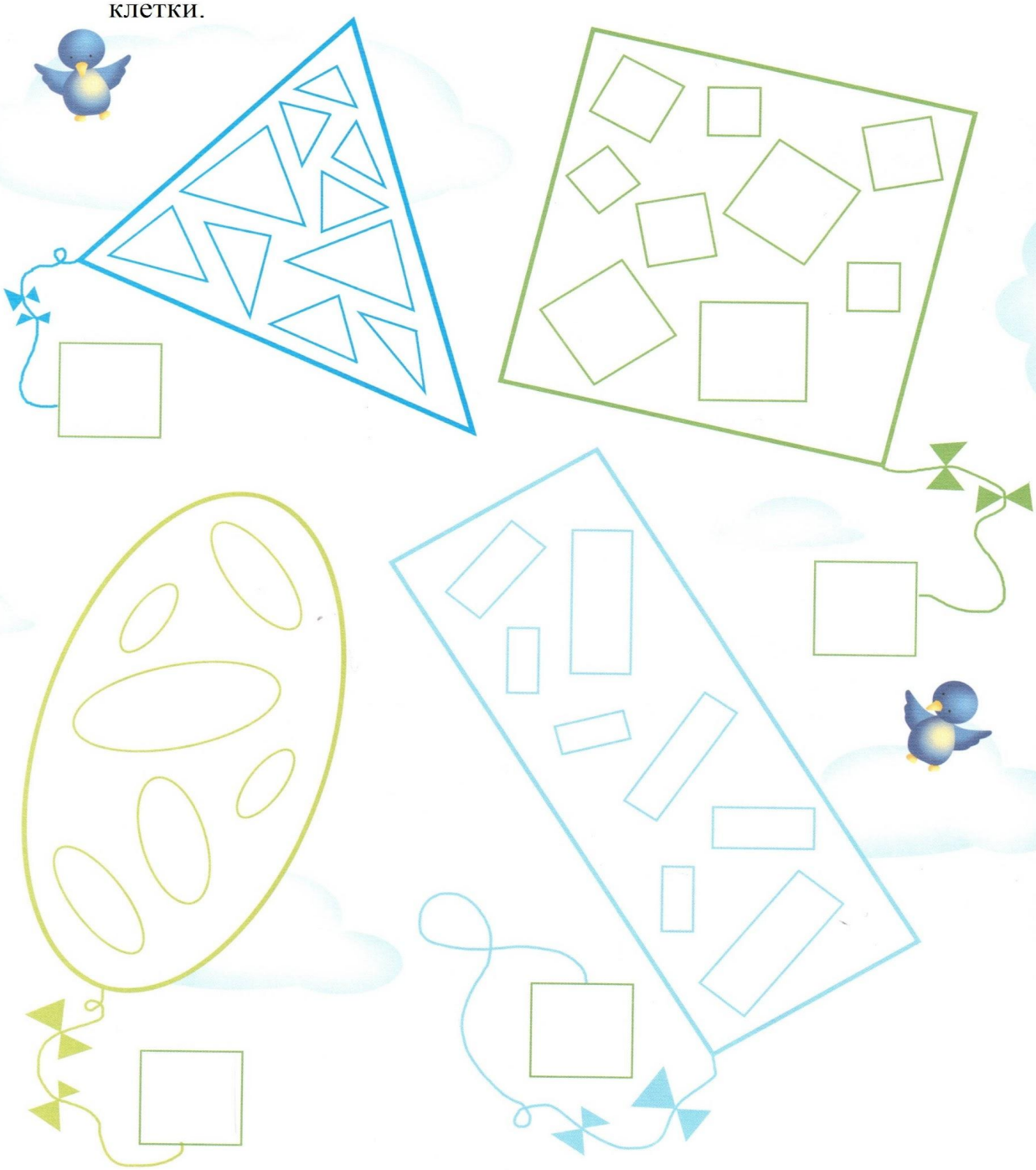

3 задание Условная мерка

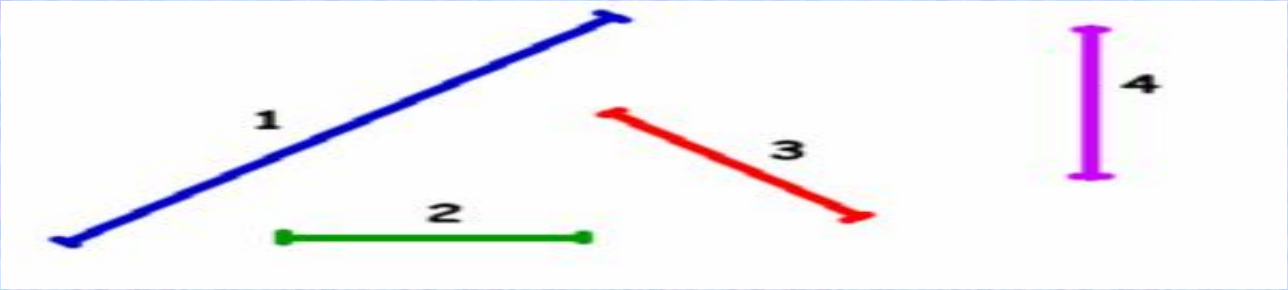

4 задание С помощью мерки измерить какой дом выше, какой ниже.

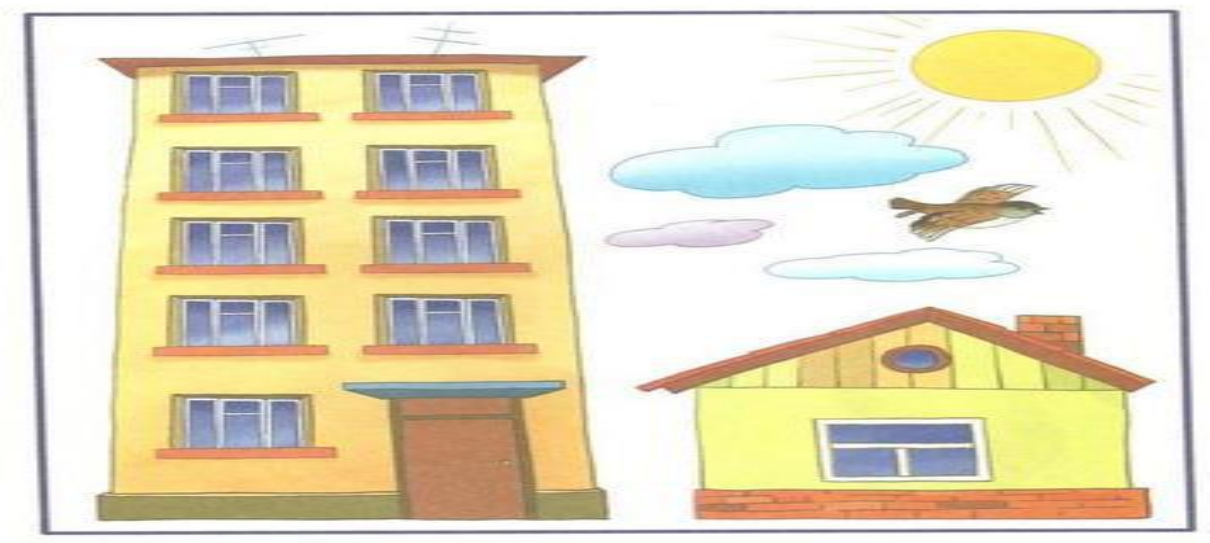

4 задание Реши примеры

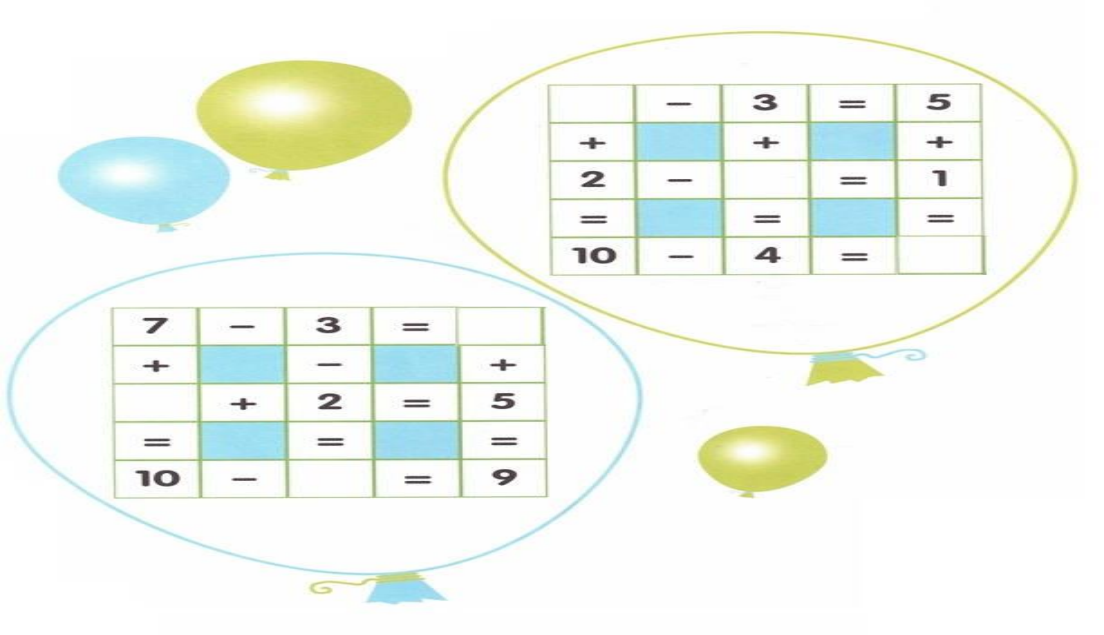

	–	3	=	5
+		+		+
2	–		=	1
=		=		=
10	–	4	=	

7	–	3	=	
+		–		+
	+	2	=	5
=		=		=
10	–		=	9

Тема:
«Точка, линия, прямая»

1.Задание Нарисуй отрезки, прямые и точки.

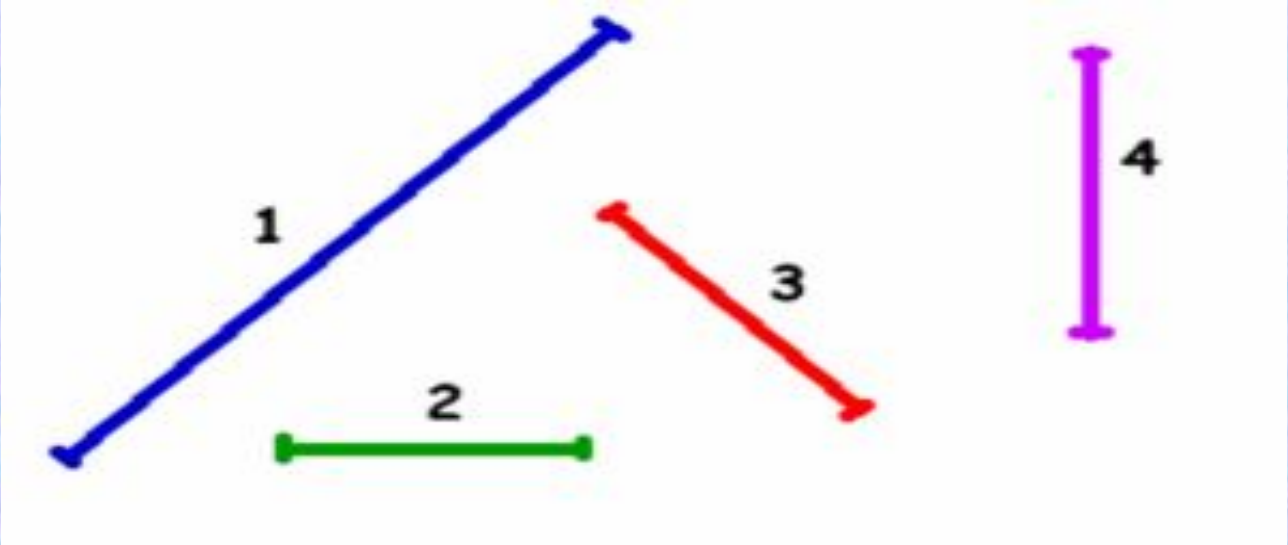

2 задание Составь из палочек геометрические фигуры

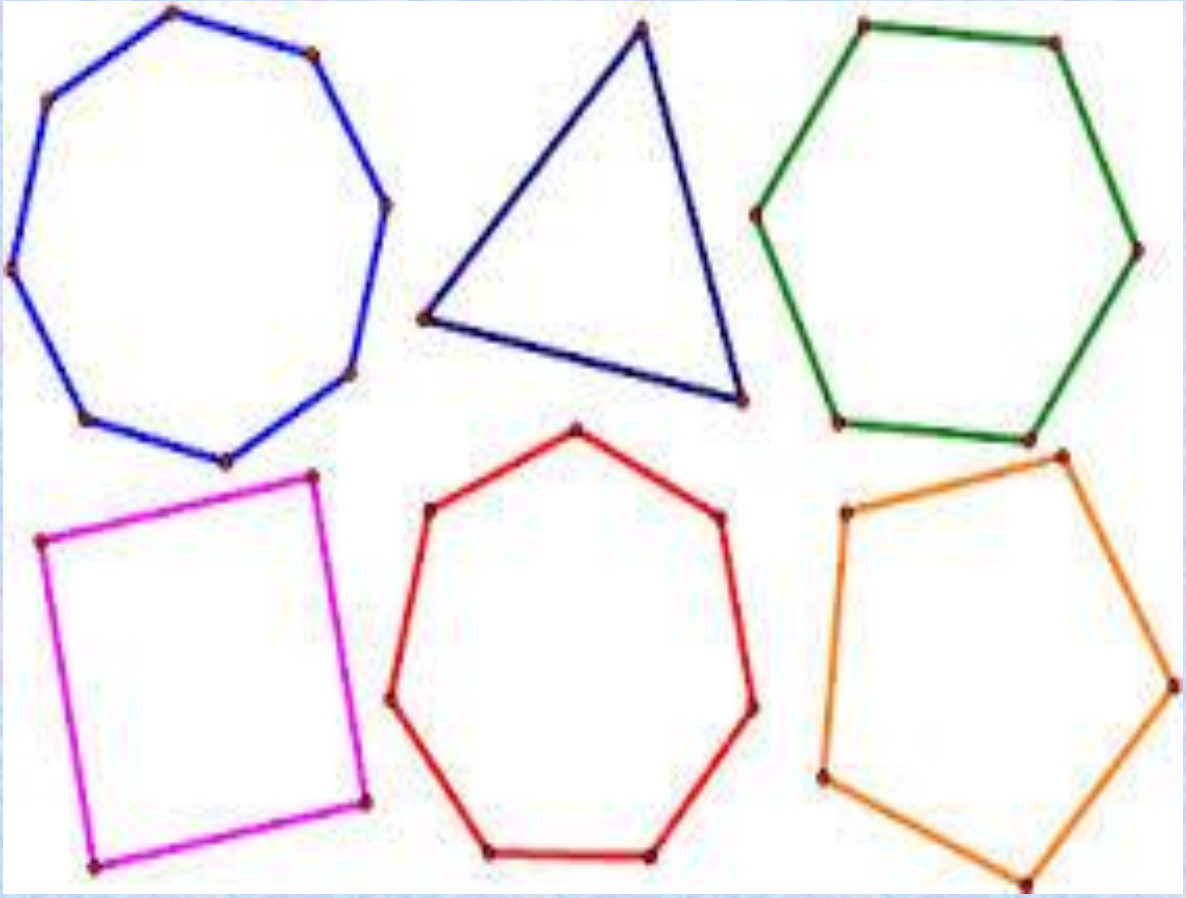

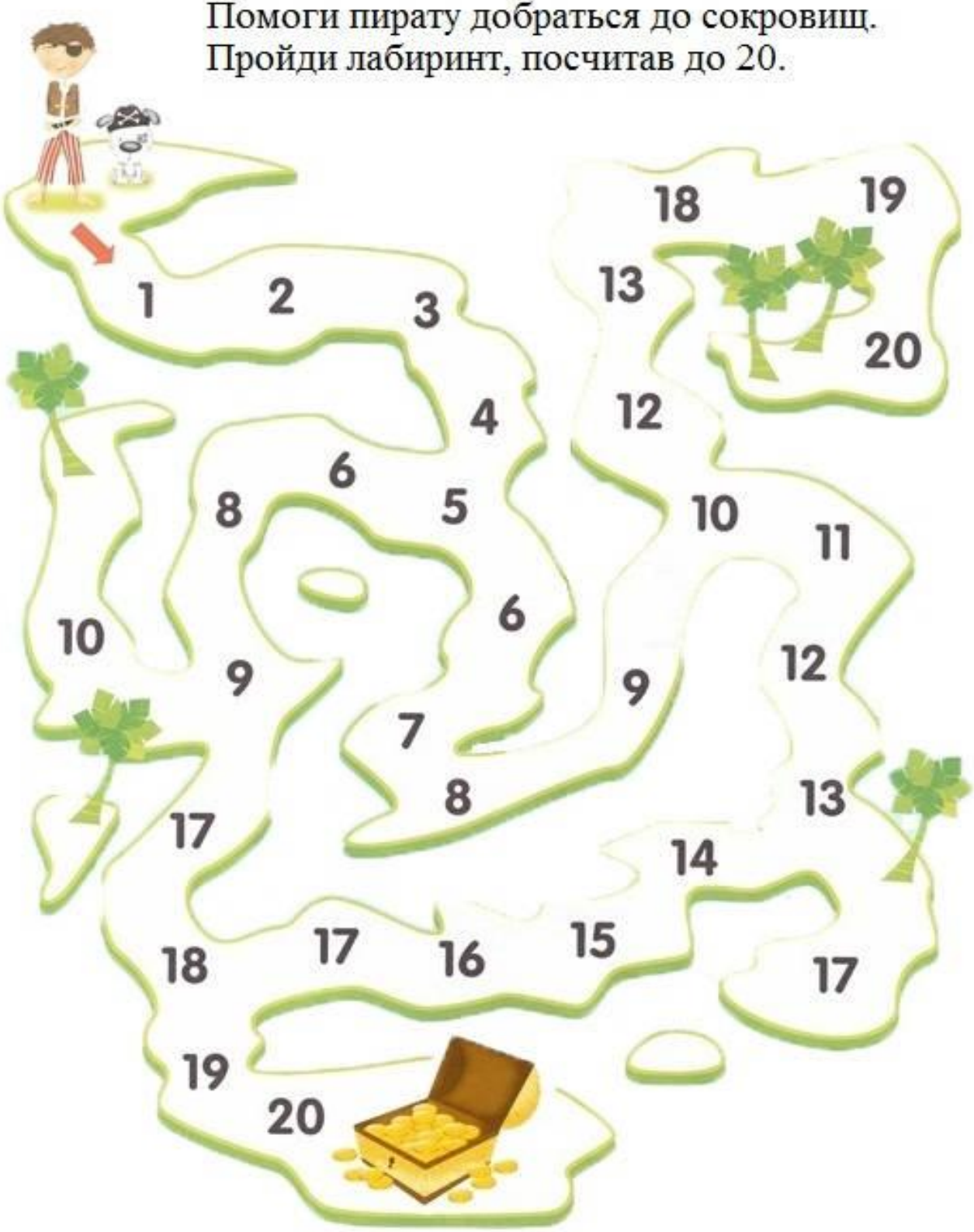

Помоги пирату добраться до сокровищ.
Пройди лабиринт, посчитав до 20.

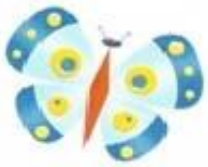

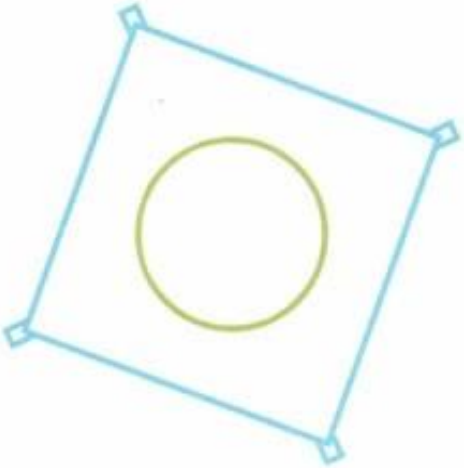

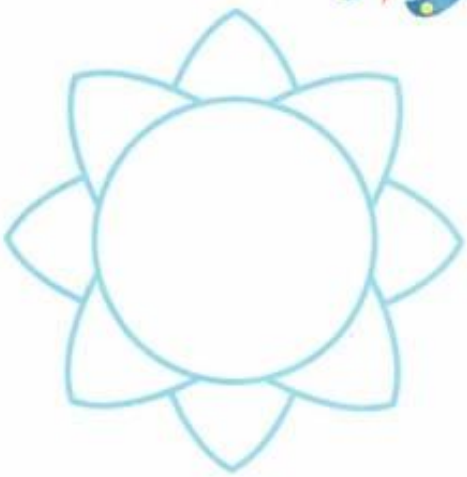

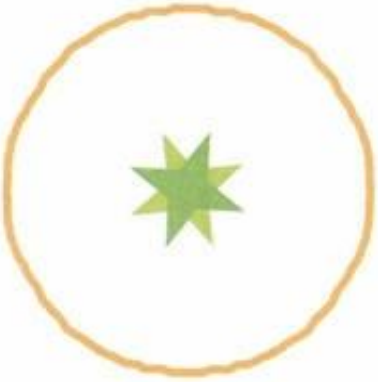

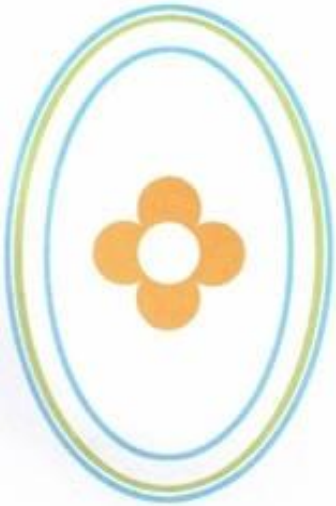

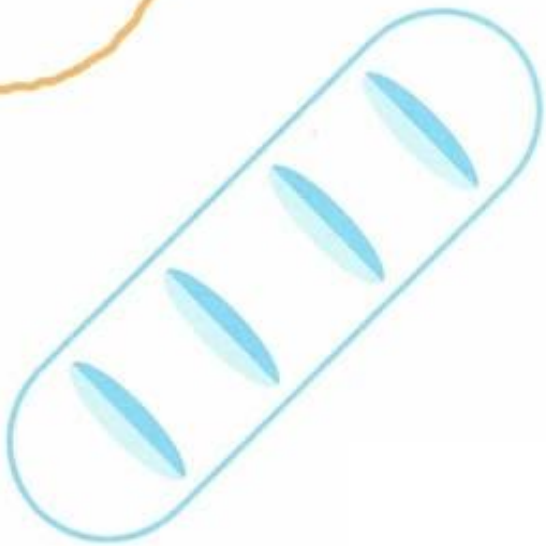

Нарисуй линии чтобы разделить каждую фигуру на 4 части.
Раскрась четверти разными цветами.

Сравниваем числа

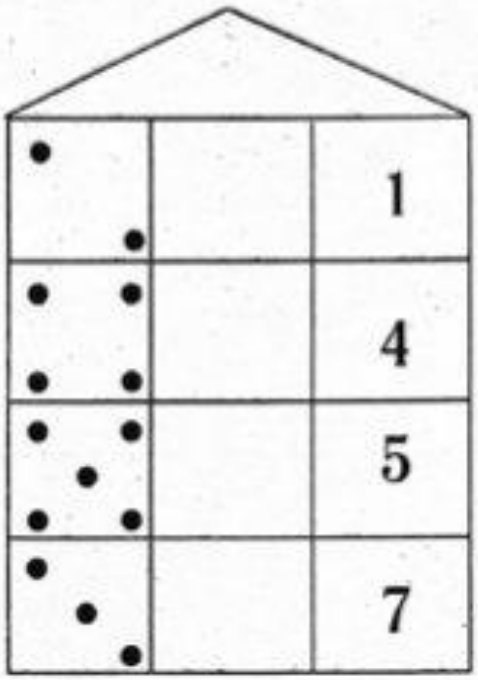

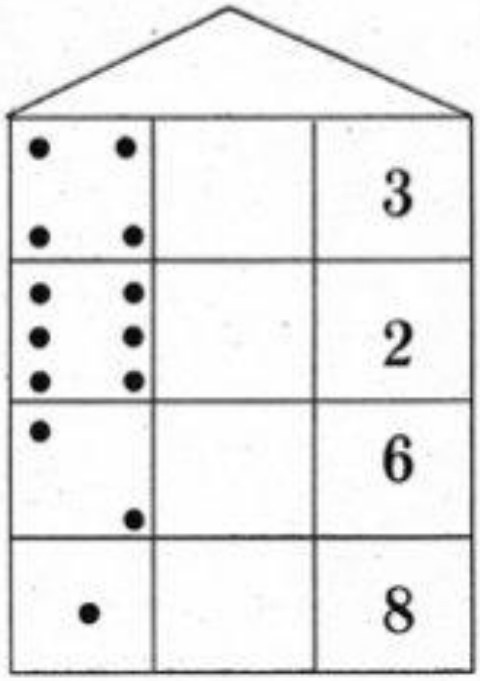

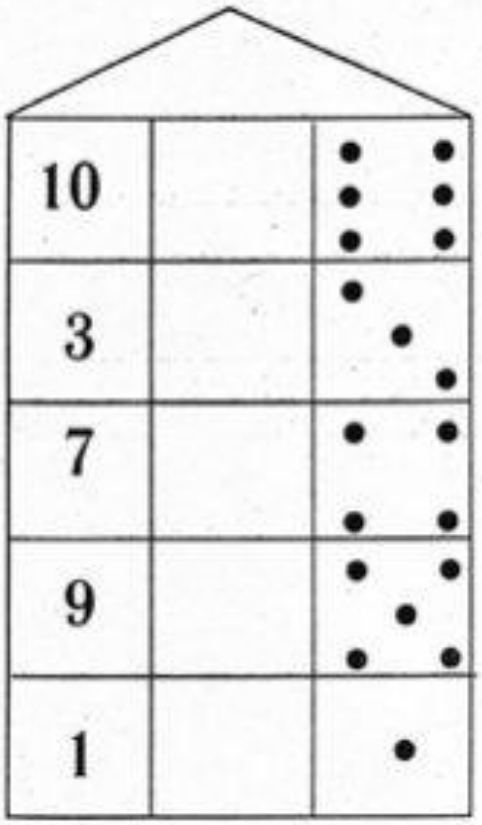

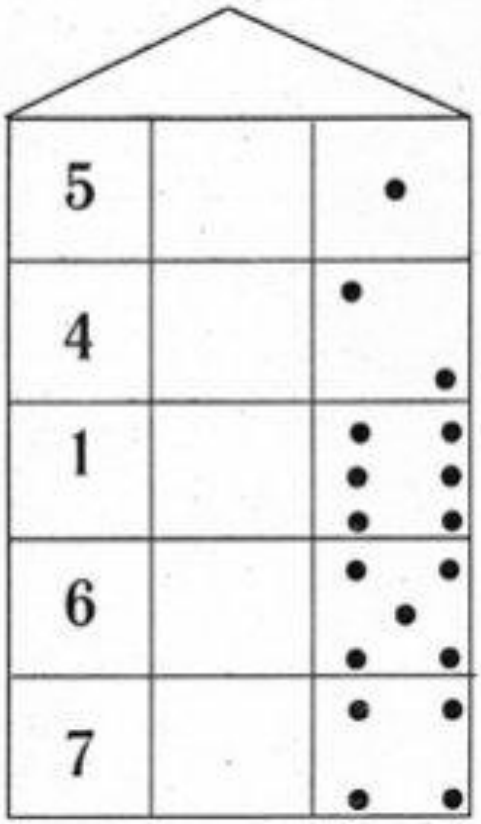

Расставь знаки: «>» — «больше», «<» — «меньше», «=» — «равно».

Сосчитай клеточки и рисуй, не отрывая карандаш от бумаги.
От красной точки: *1 клеточка вверх, 1- влево, 1-вверх, 1-влево, 1 - вверх, 1 - влево, 1 - вверх, 4 - вправо, 1- вверх, 3 - влево, 1 - вверх, 1- вправо, 1 - вверх, 1 - вправо, 1- вверх, 1- вправо, 1- вверх, 1- влево, 1 - вверх, 2 - вправо, 6 - вниз, 4 вправо, 1- вниз, 1 - влево, 1- вниз, 1 - влево, 1 - вниз, 1 - влево, 1 - вниз, 3 - влево.*
Что у тебя получилось?

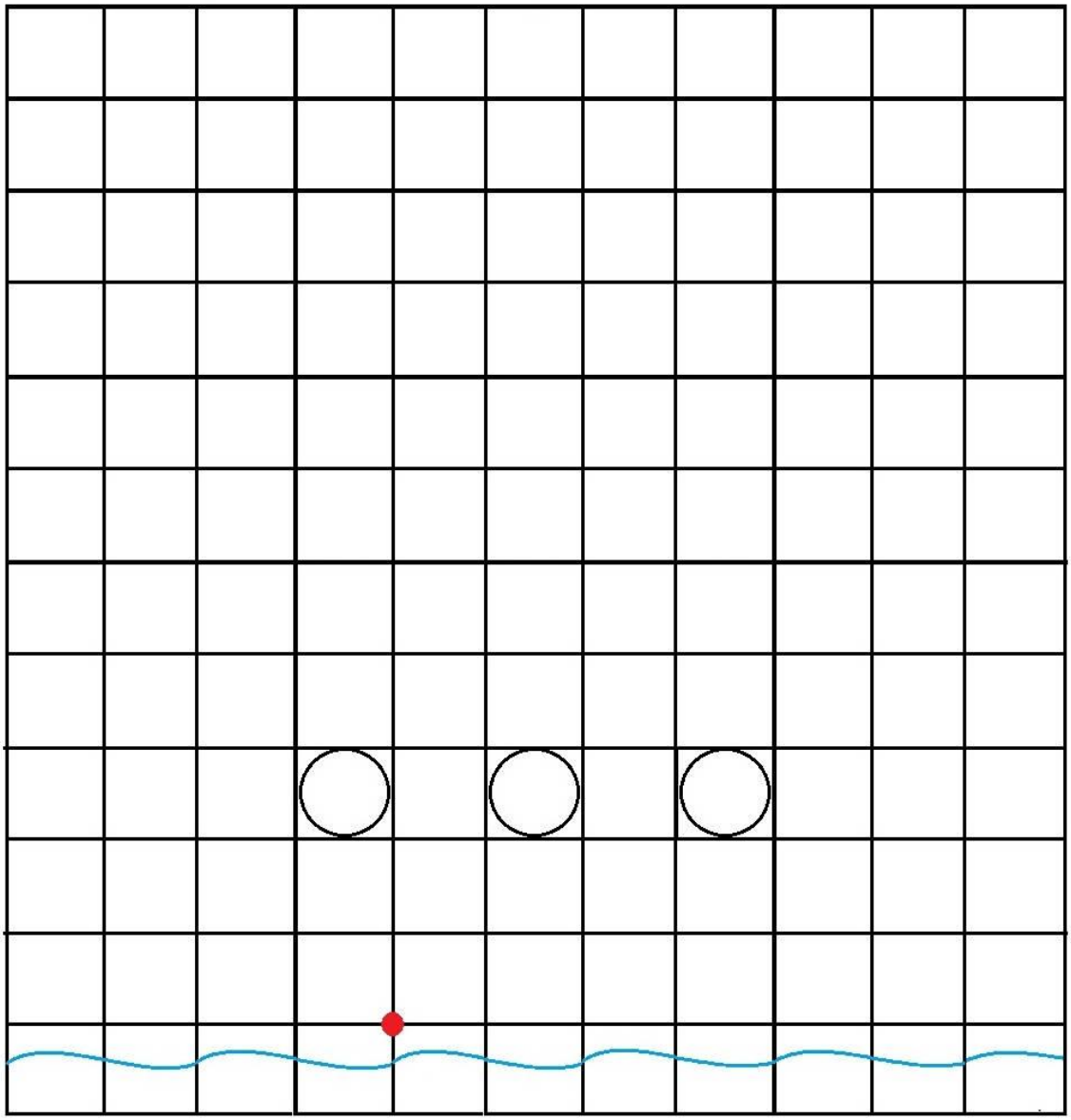

Раскрась картинку. Какую птичку сюда нужно наклеить?

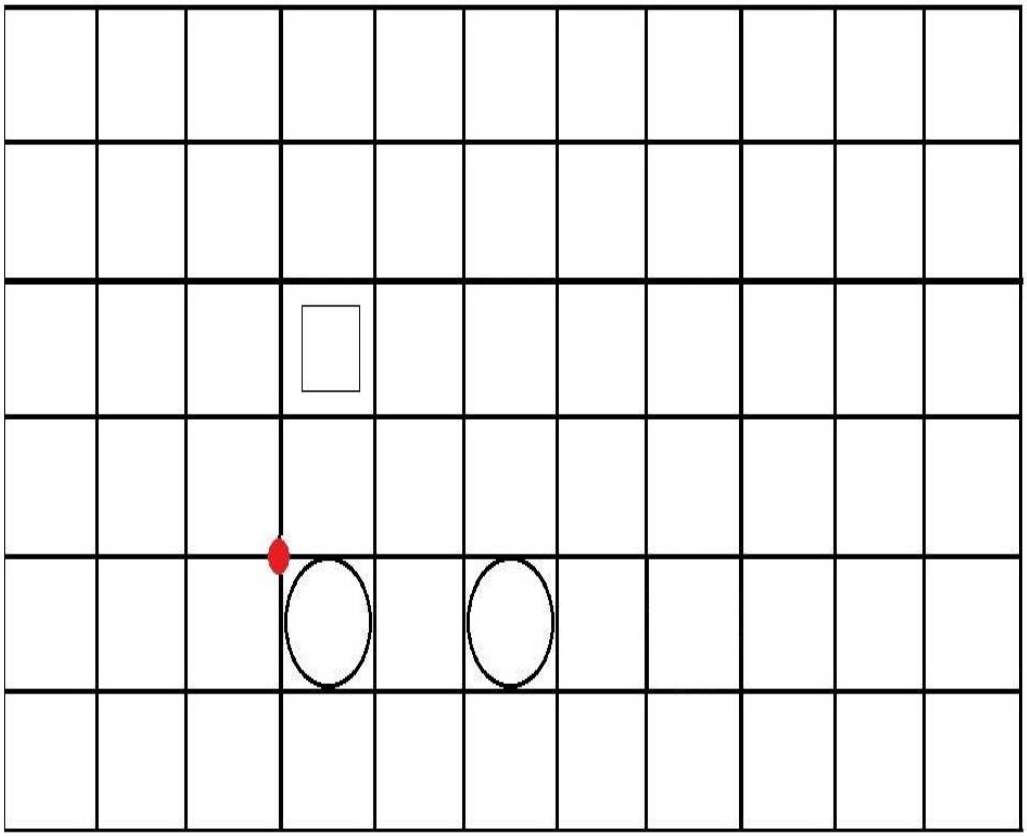

Считай клеточки и рисуй, не отрывая карандаш от бумаги.

От красной точки:

1 клеточка влево

1 вверх

1 вправо

1 вверх

1 вправо

1 вниз

3 вправо

1 вниз

4 влево

Что у тебя получилось? Раскрась картинку.

Как много длинных, круглых, овальных и волнистых шариков ты видишь? Помоги веселому клоуну!
Запиши ответы в таблице.

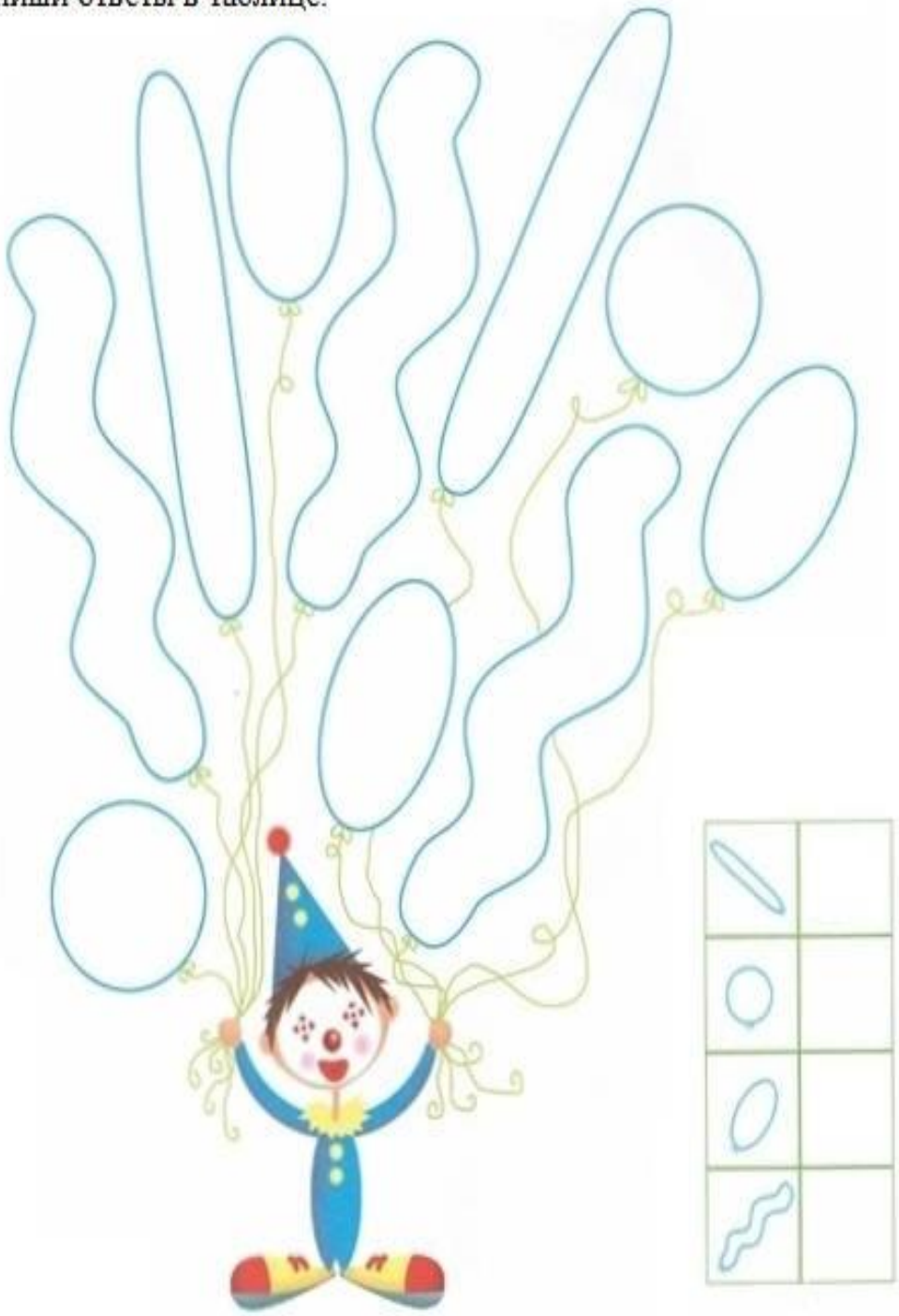

Сосчитай количество звёздочек, капелек, грибочков, бабочек и впиши ответы в клеточки.

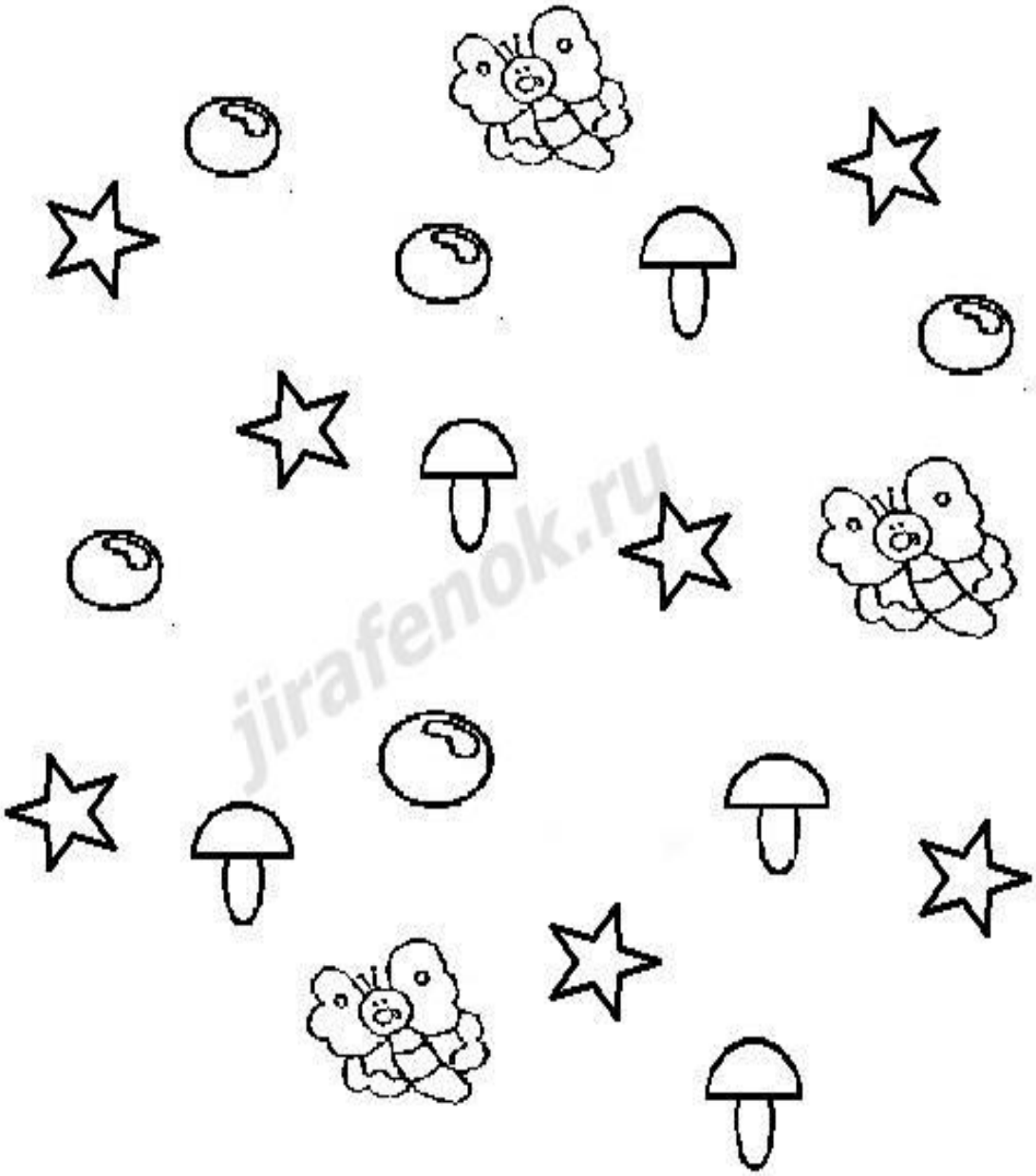

jirafenok.ru

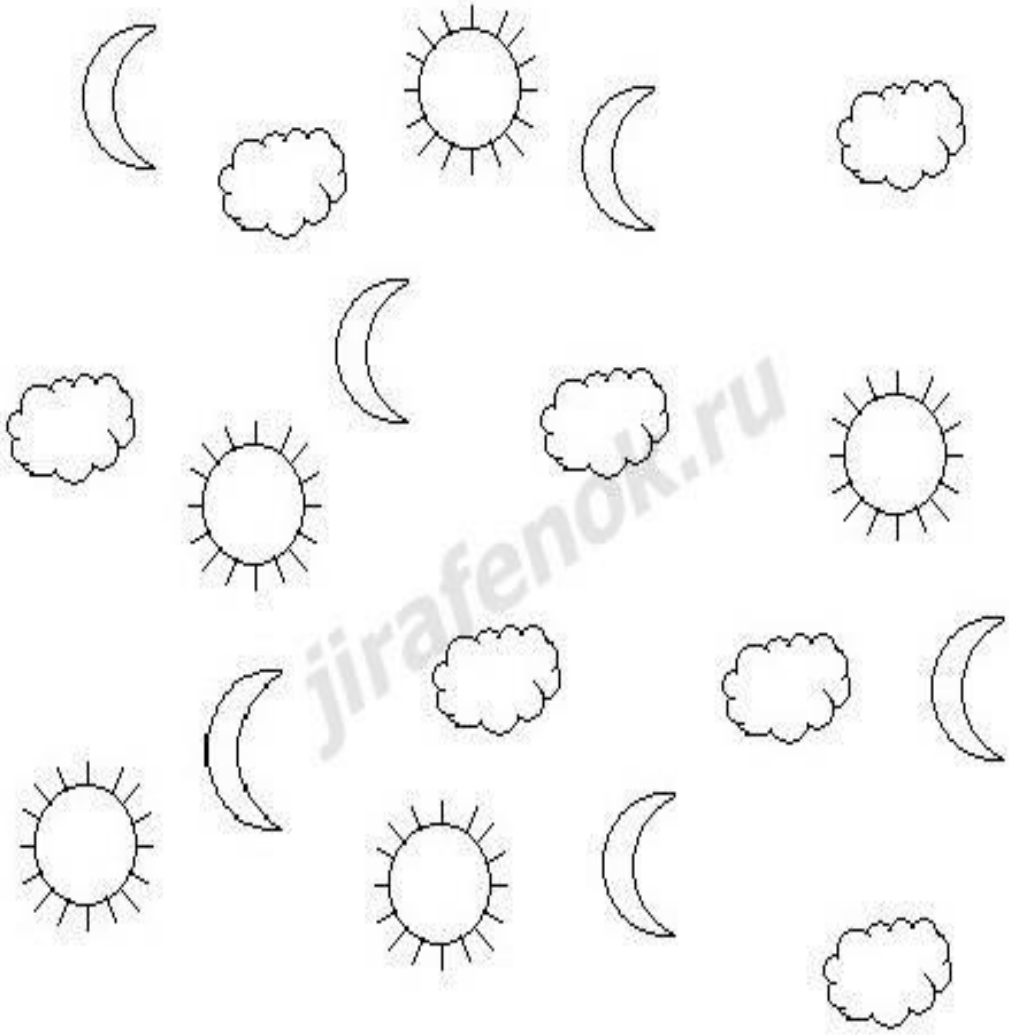

Сколько облаков ты видишь? Сосчитай и впиши в клеточку нужную цифру. Так же посчитай луну и солнце.

jirafenok.ru

ЦВЕТОЧНЫЕ ЗАДАЧКИ

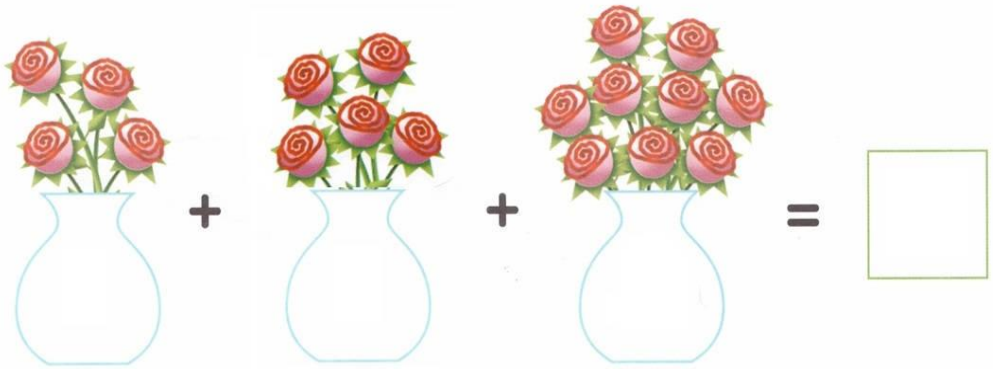

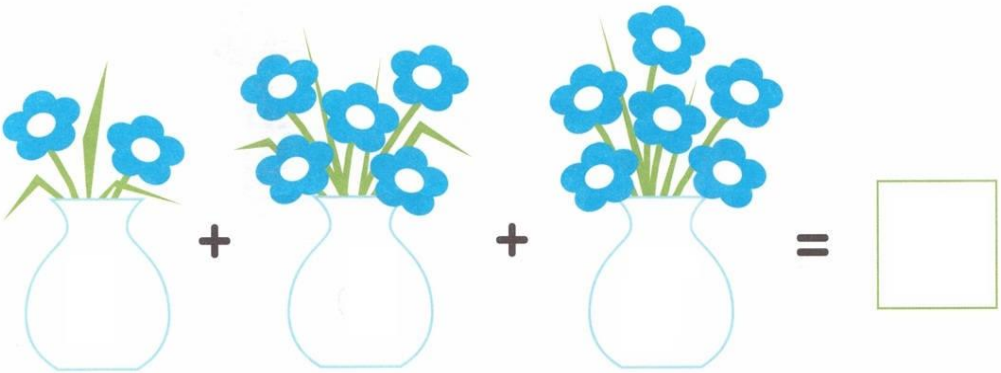

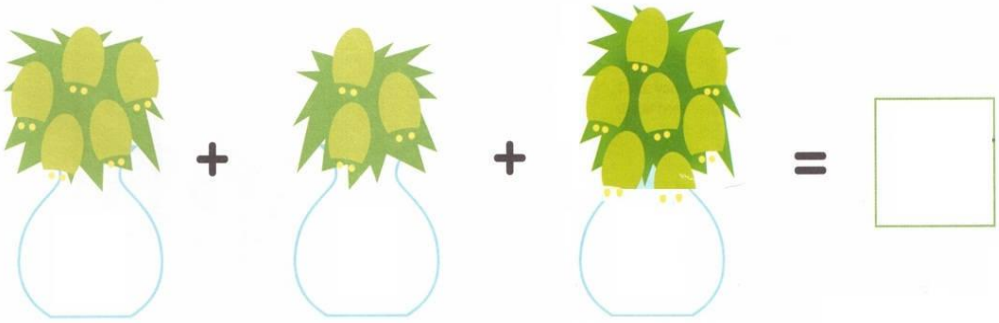

Сосчитай цветы и напиши число на каждой вазе.

Сложи эти числа и запиши ответ в окошке.

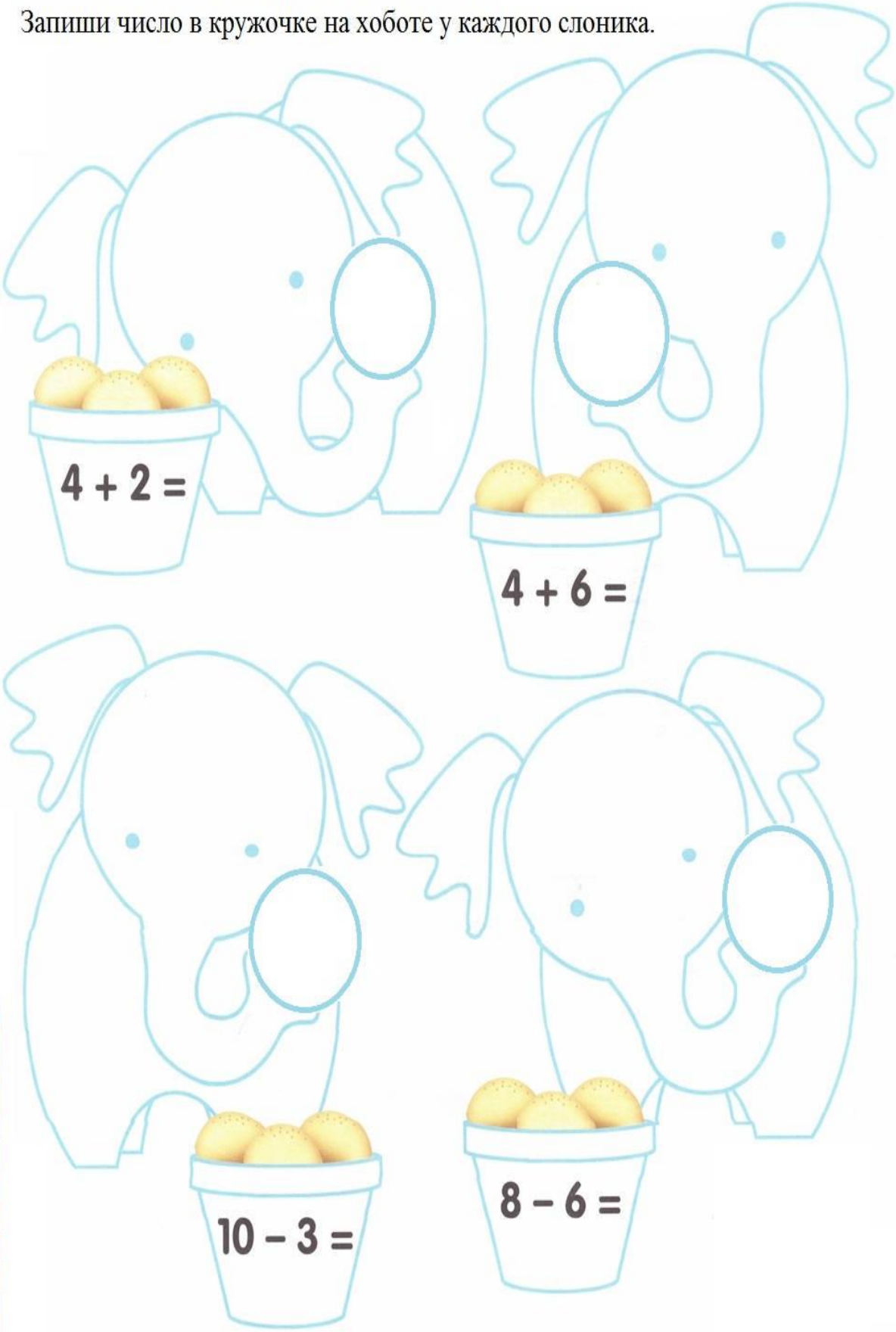

Помоги слоникам посчитать апельсинки.
Запиши число в кружочке на хоботе у каждого слоника.

Увеличь цифры на 1.

1	2	3	4	5	6	7	8	9	10

Уменьши цифры на 1.

1	2	3	4	5	6	7	8	9	10

ilirafenok.ru

Напиши все числа больше 2, но меньше 9.

Напиши все числа больше 1, но меньше 10.

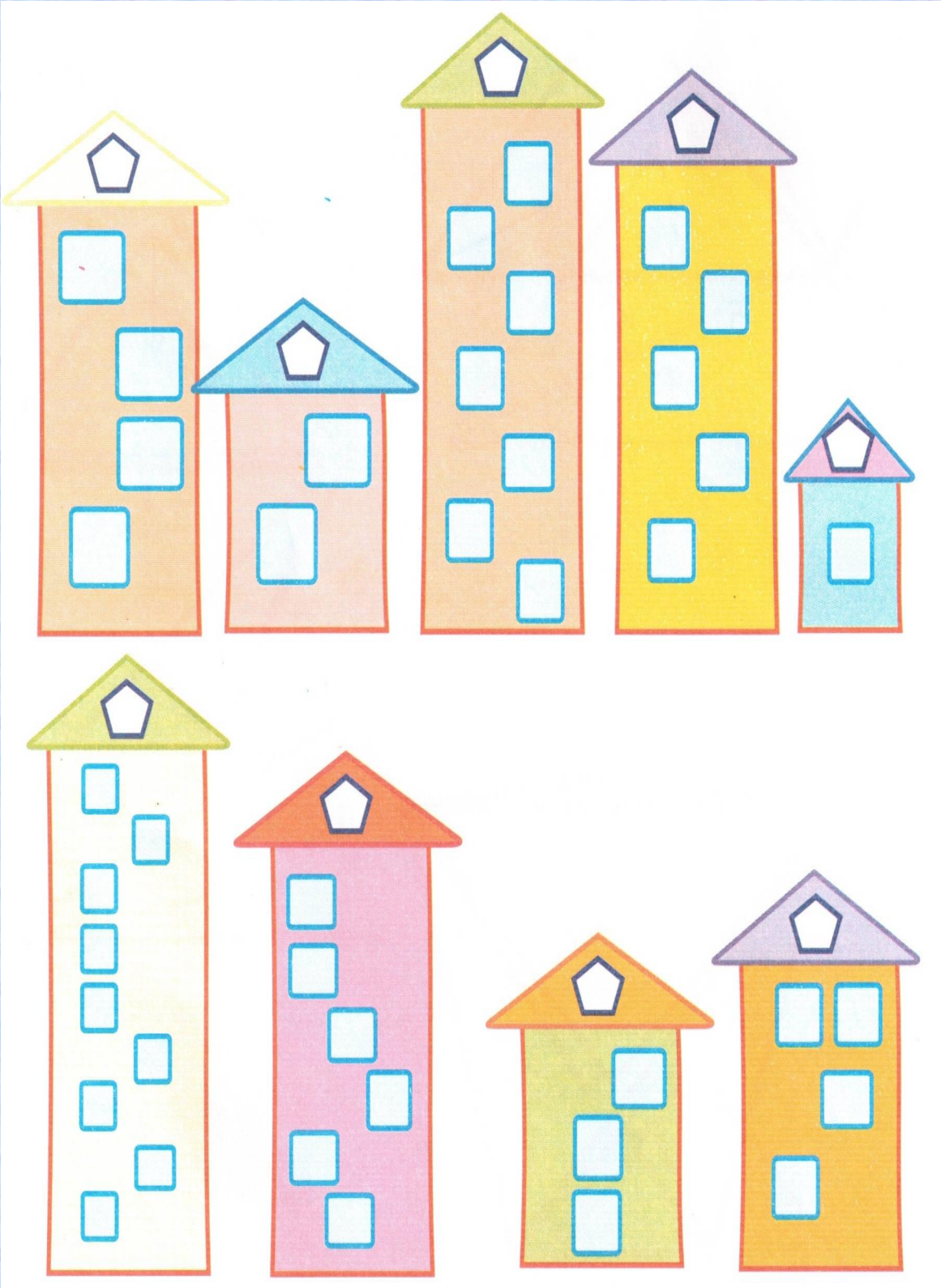

Напиши на крыше каждого дома число, на единицу большее количества этажей в доме.

Упражнение "Домики". В этом упражнении ребенку надо вставить подходящие примеры в окна домиков по образцу.

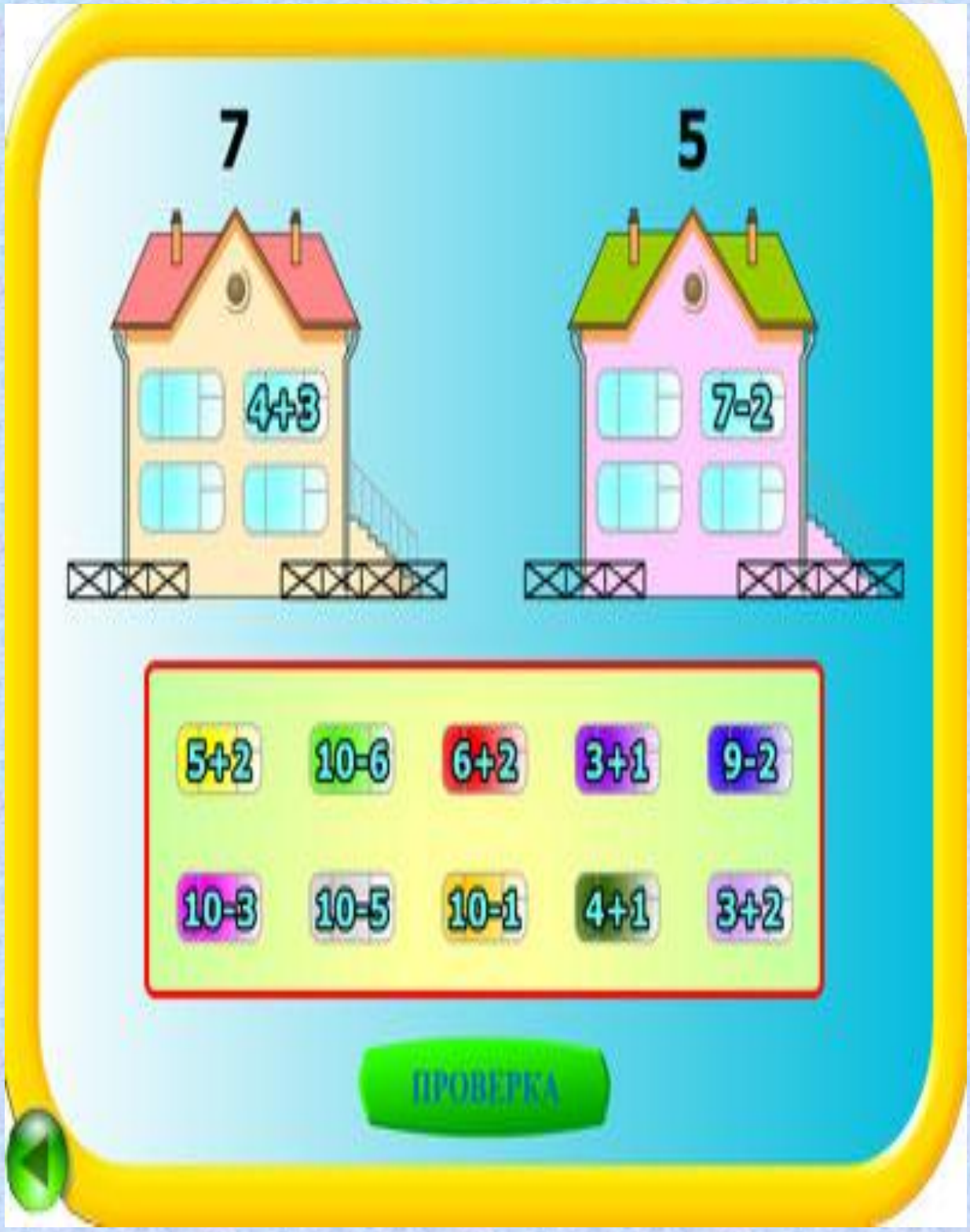

Упражнение "Придумай и реши задачу по картинке".

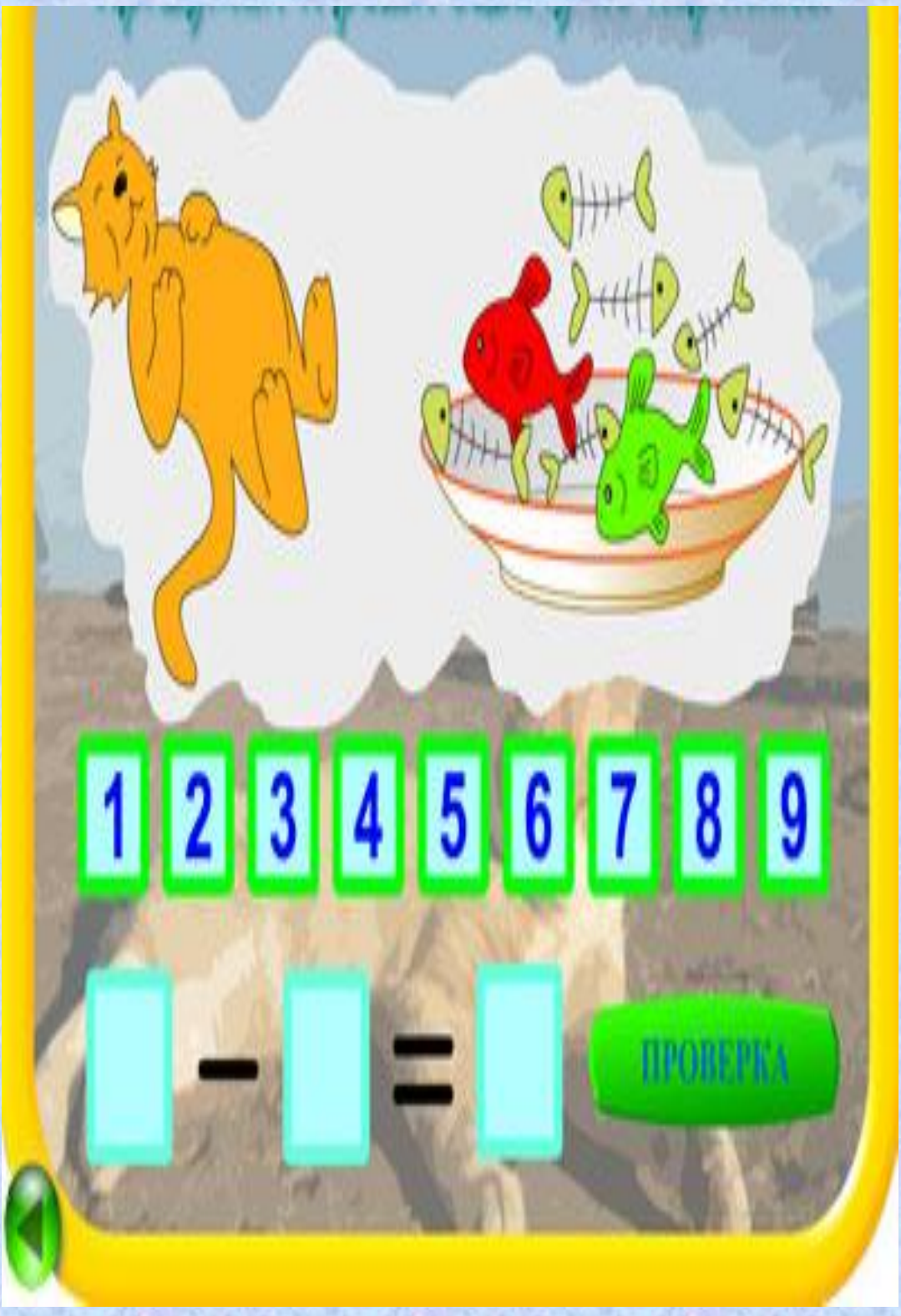