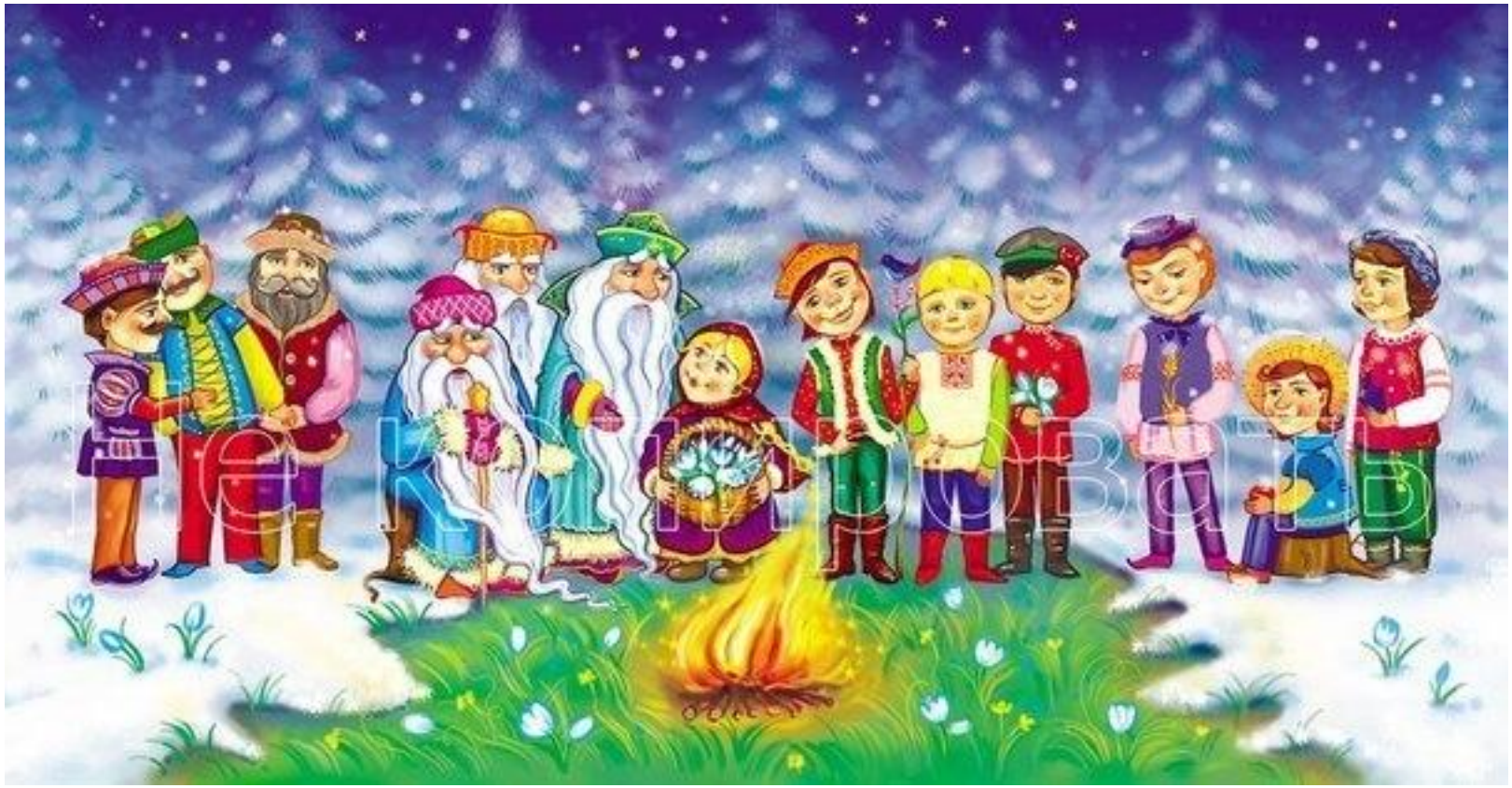

Сколько месяцев в году?

# 12 месяцев

# Сколько будет 4+6?

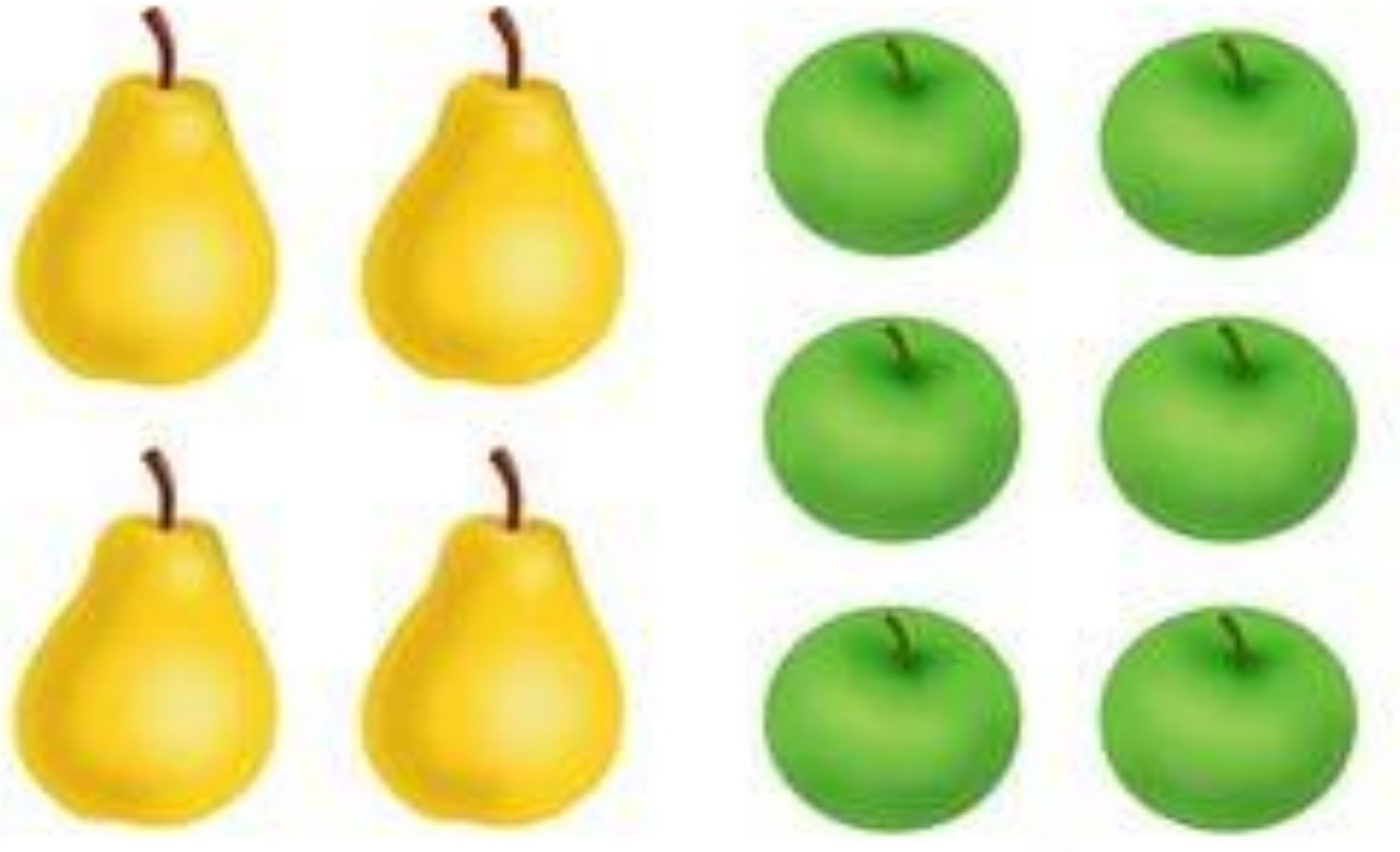

# Сколько будет 10-6???

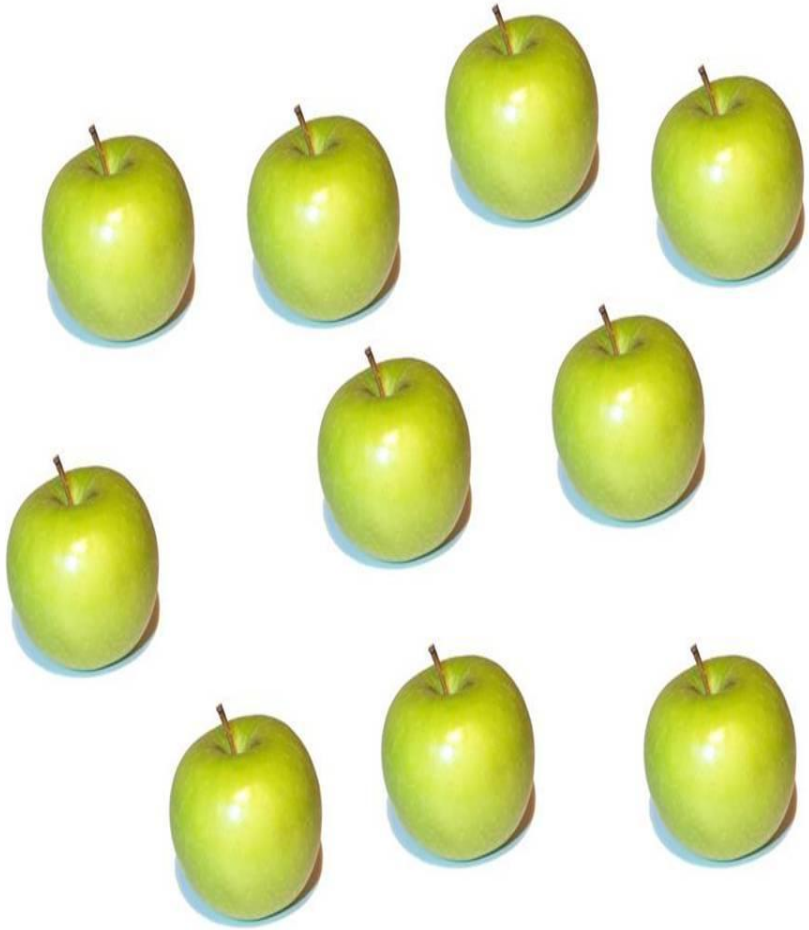

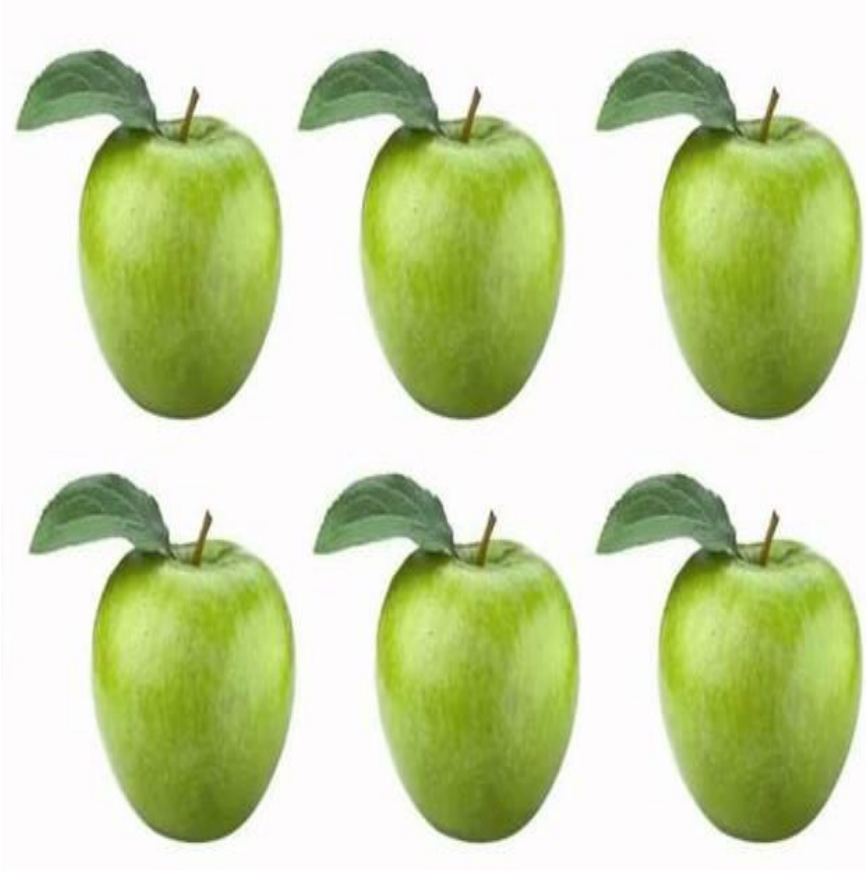

# Что больше часть или целое?

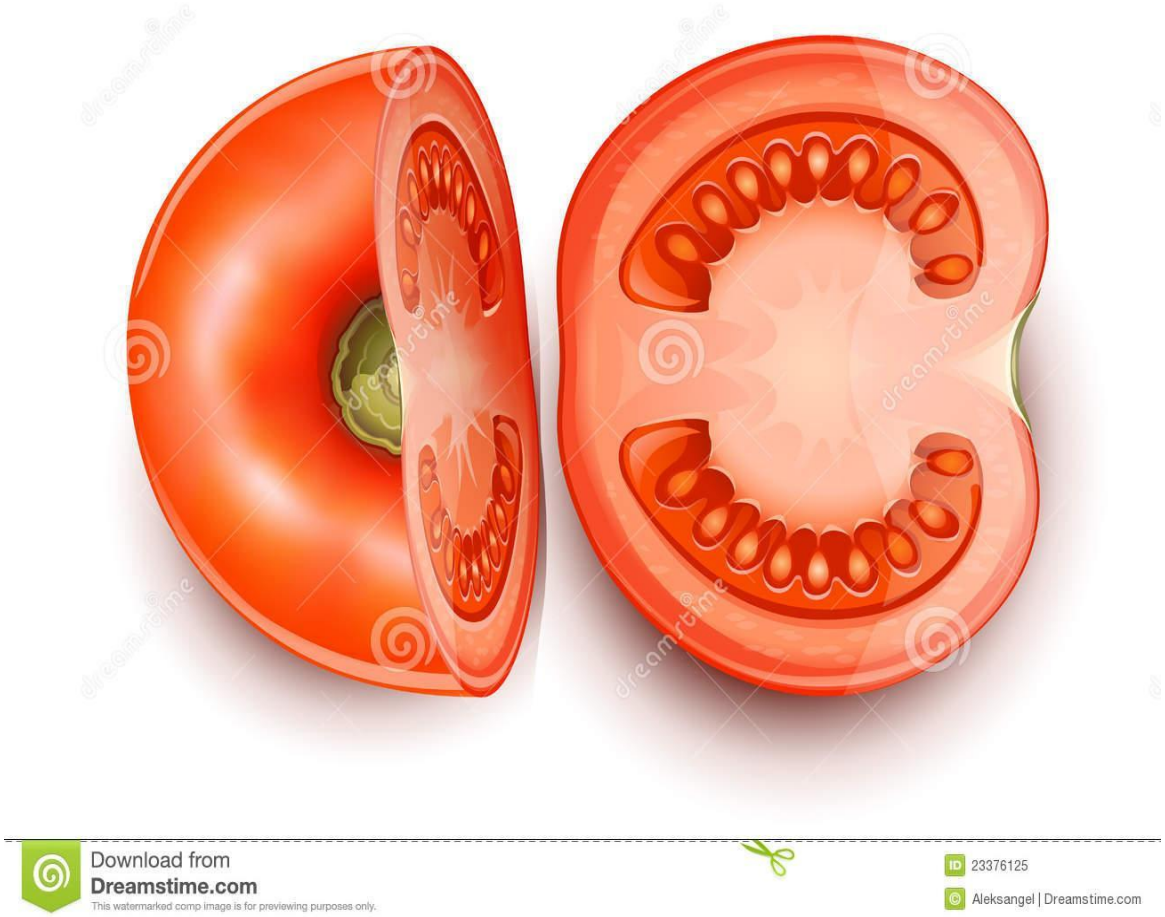

# Назови соседей?

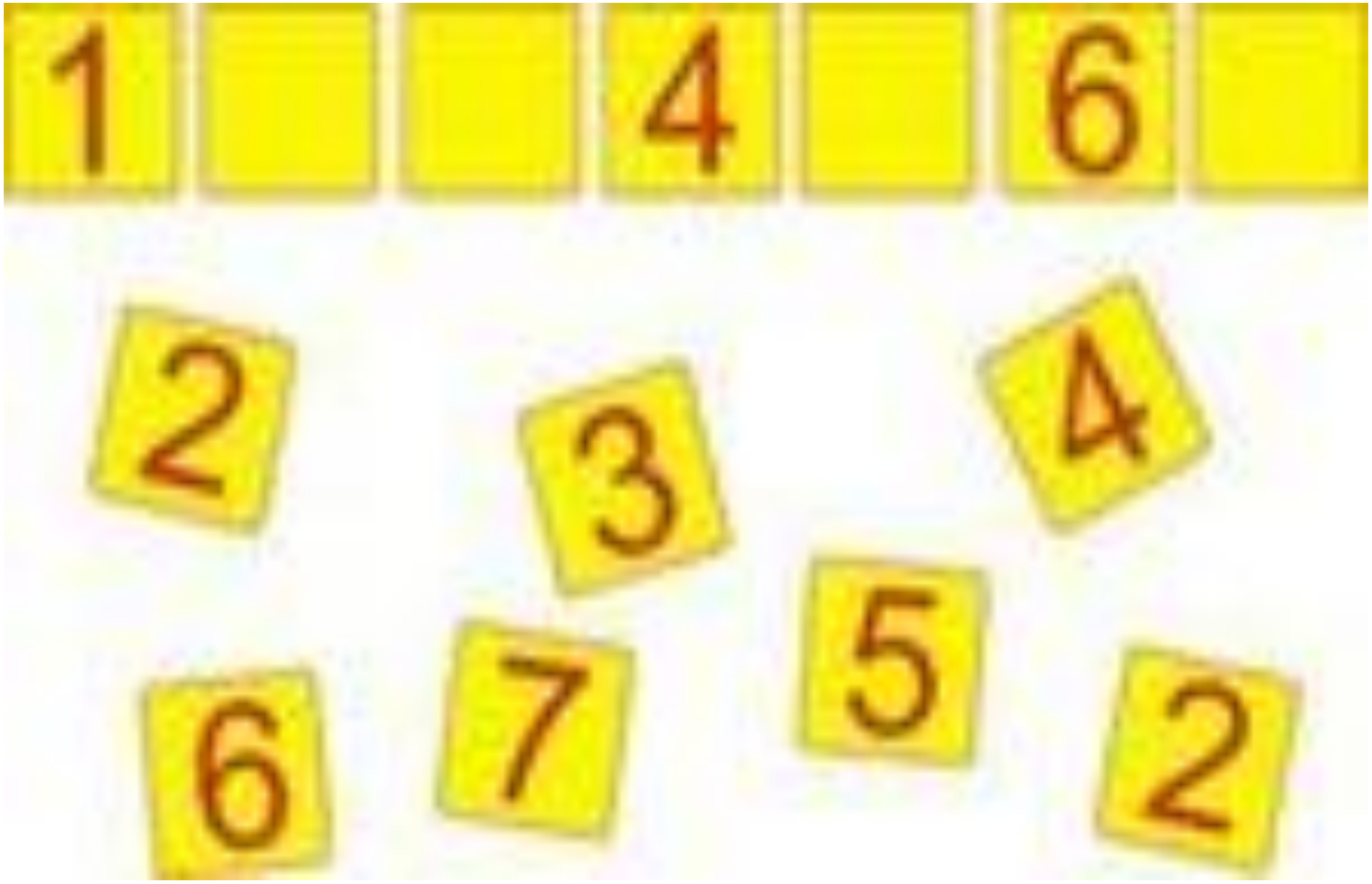

# Сколько пальцев на руке?

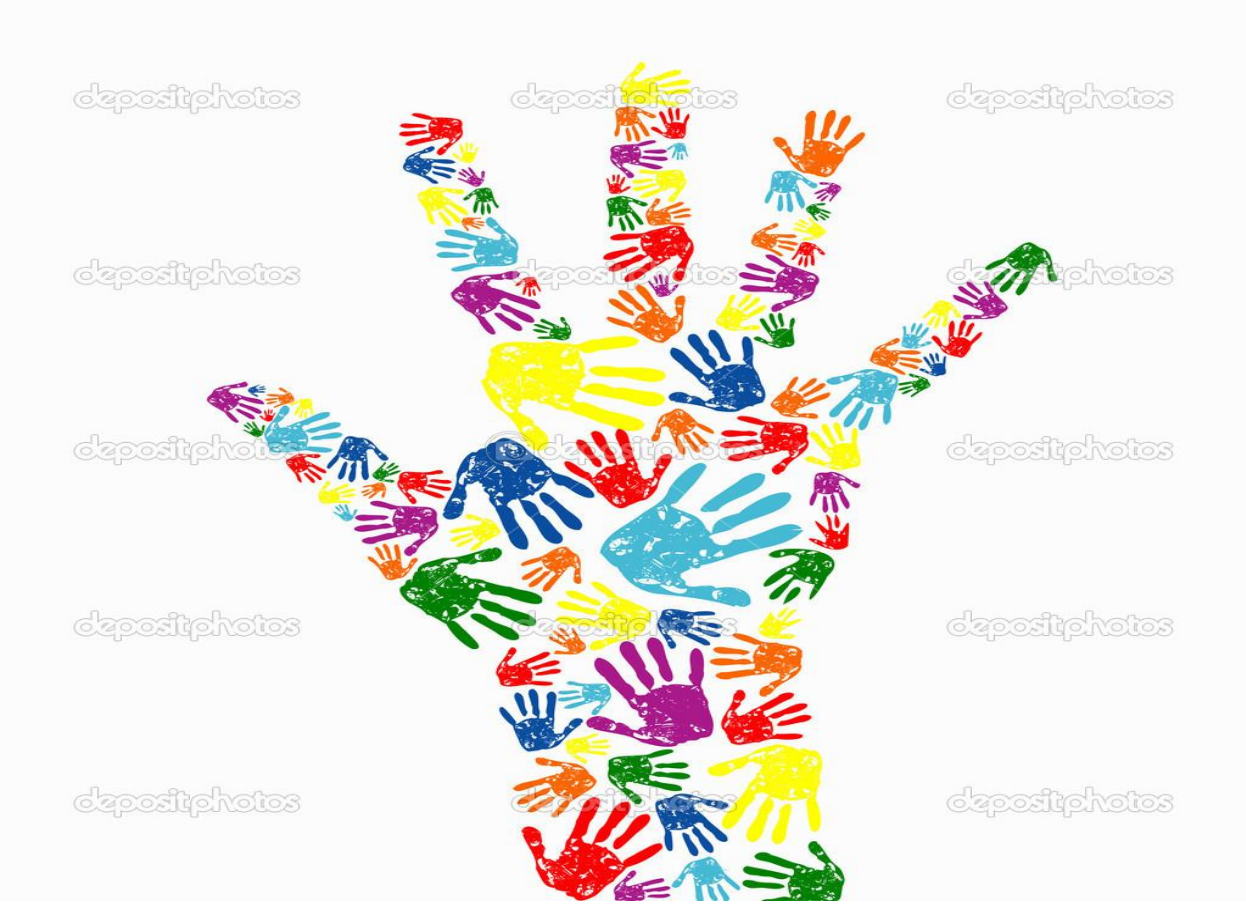

# Сколько пальце на двух руках?

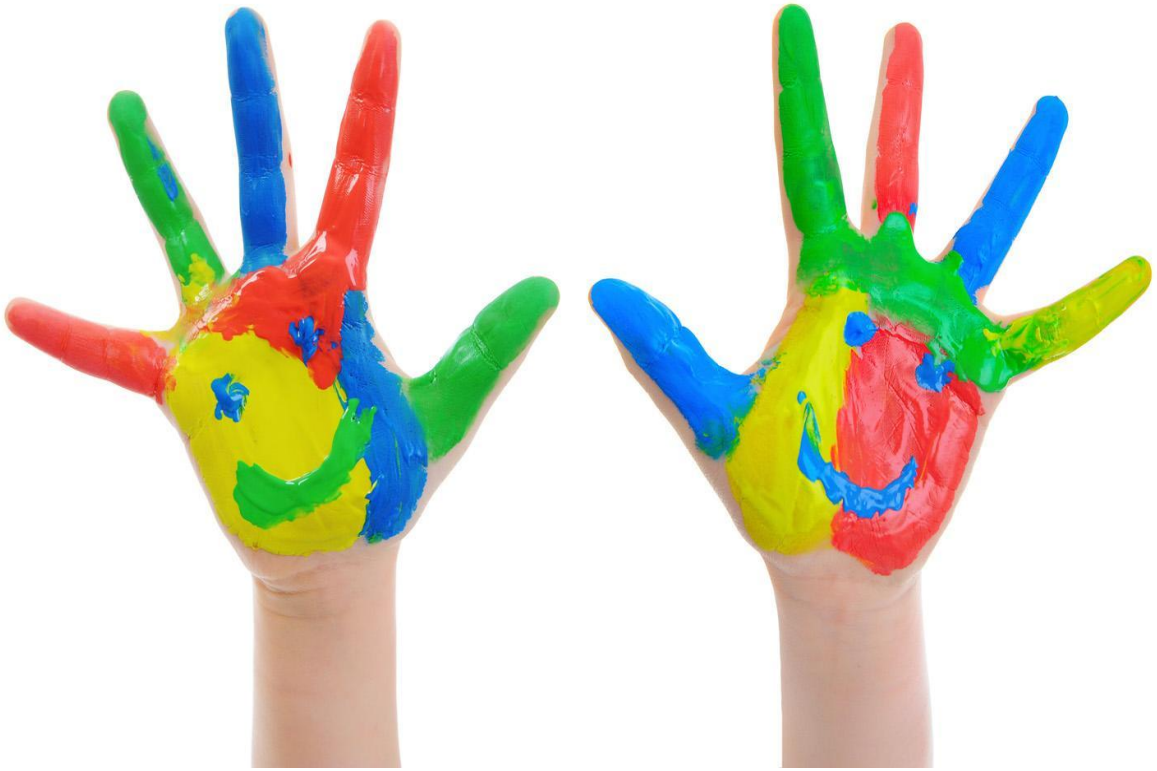

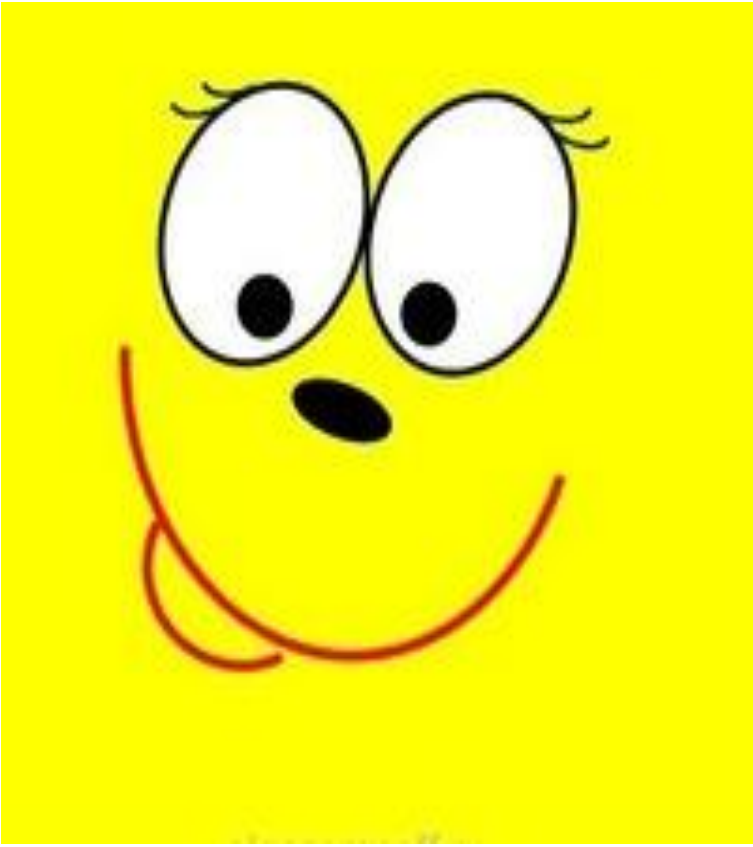

У какой геометрической фигуры все стороны равны?

# квадрат

# Молодцы!!!

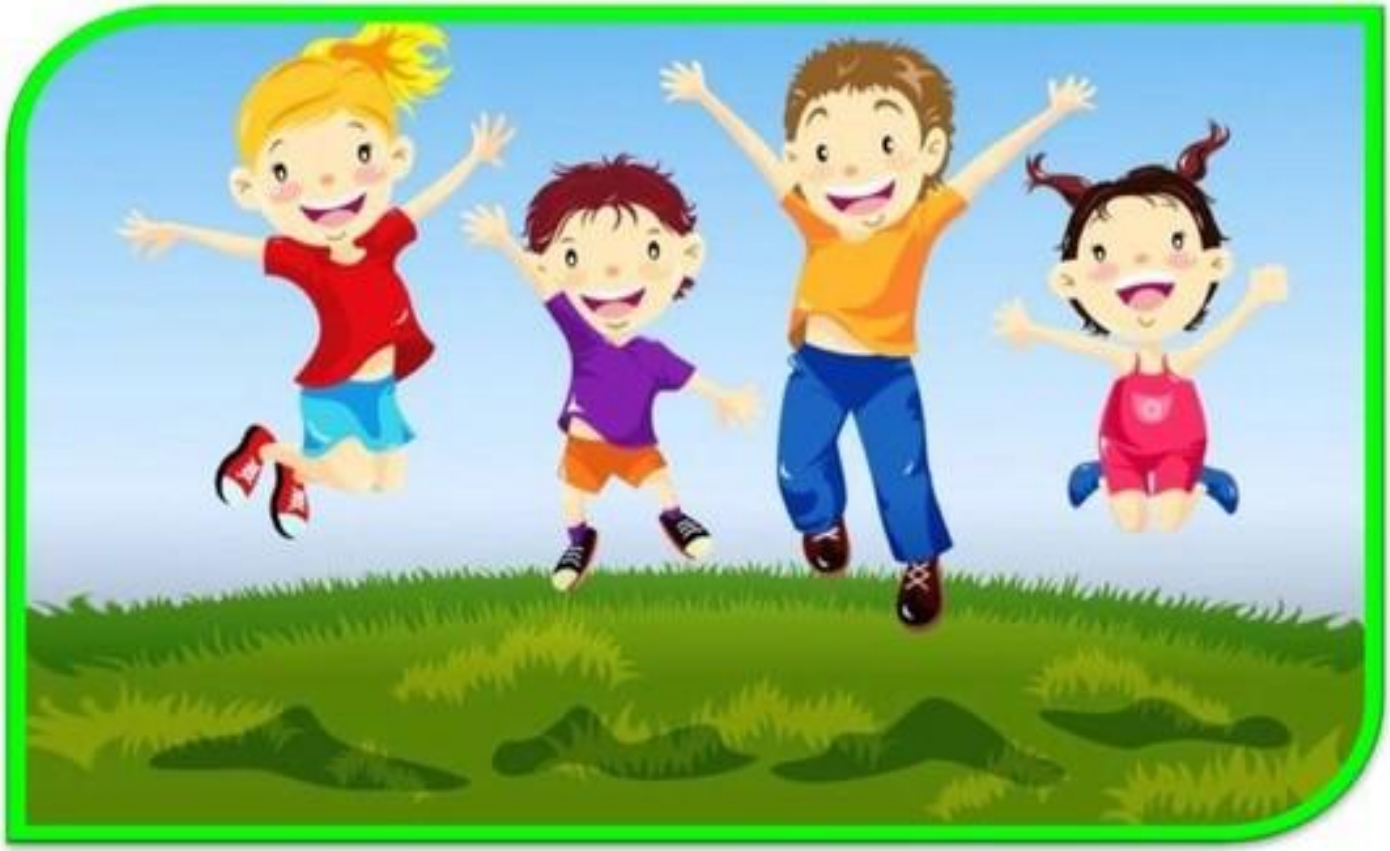