Учимся решать задачи

1. Прочитай задачу, чтобы познакомиться с текстом.
2. Прочитай ещё раз, осмысли на «экране воображения».
3. Определи , что обозначает каждая величина.
4. Начерти схему к условию задачи.

Когда из вазы взяли 3 горсти по 8 слив, то в вазе осталось 17 слив. Сколько слив было в вазе?

Работаем с экраном воображения

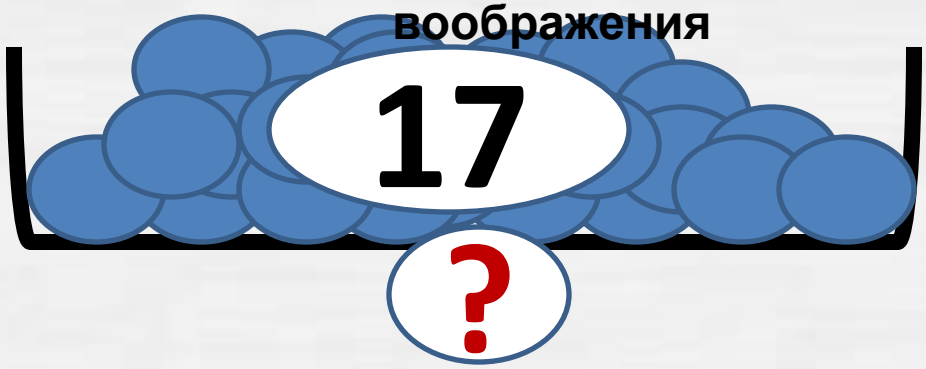

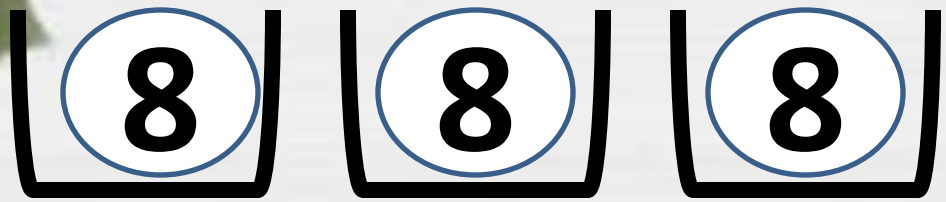

Начертим схему к условию задачи

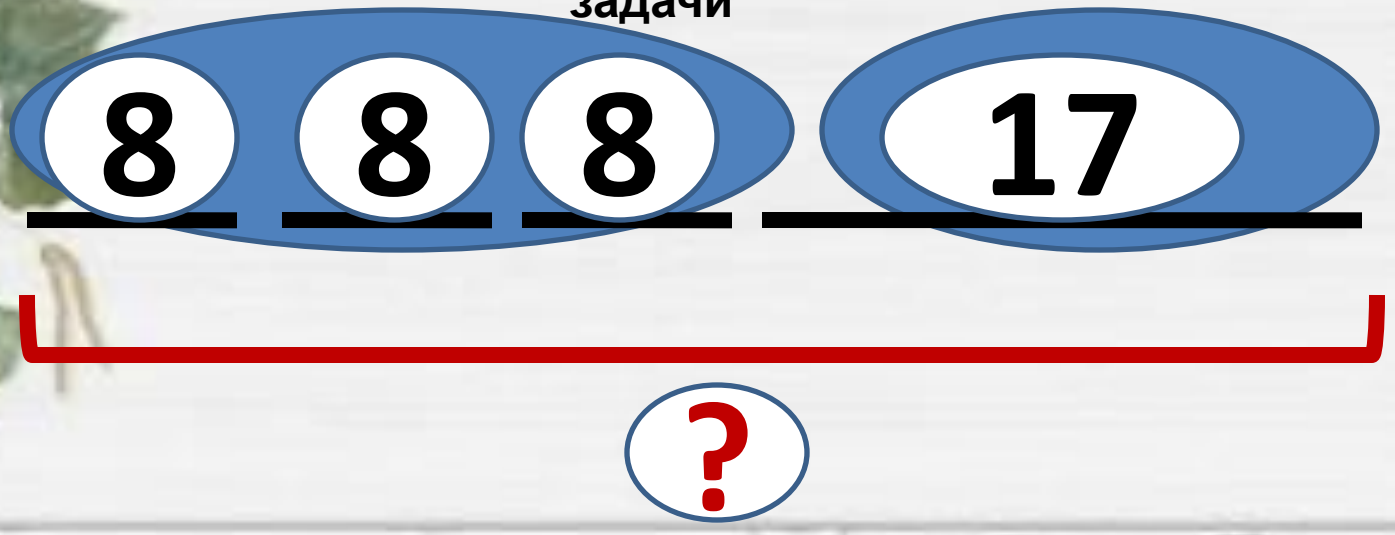

В сад привезли кусты роз. Посадили 5 рядов по 3 розы и осталось ещё 8 кустов.
Сколько кустов роз привезли?

Начерти чертёж к условию задачи

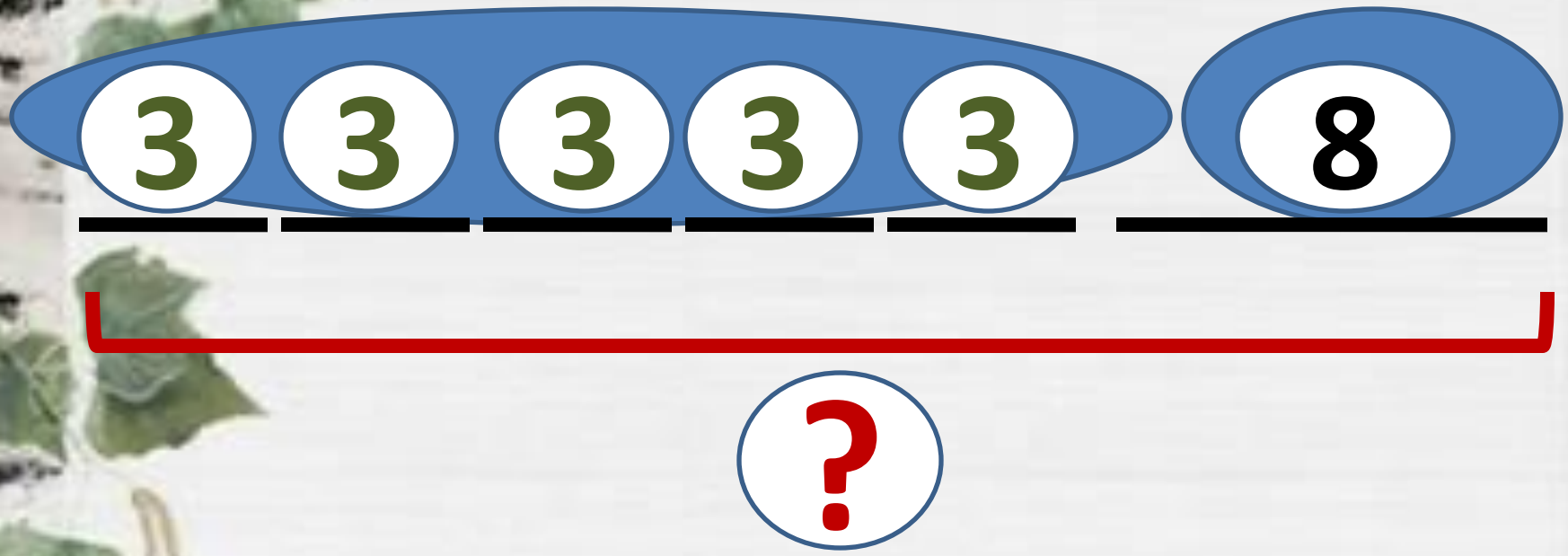

Реши самостоятельно

От мотка проволоки отрезали 4 куска по 9 м, после чего в мотке осталось15 м проволоки. Сколько метров проволоки было в мотке ?

Оцени свою работу

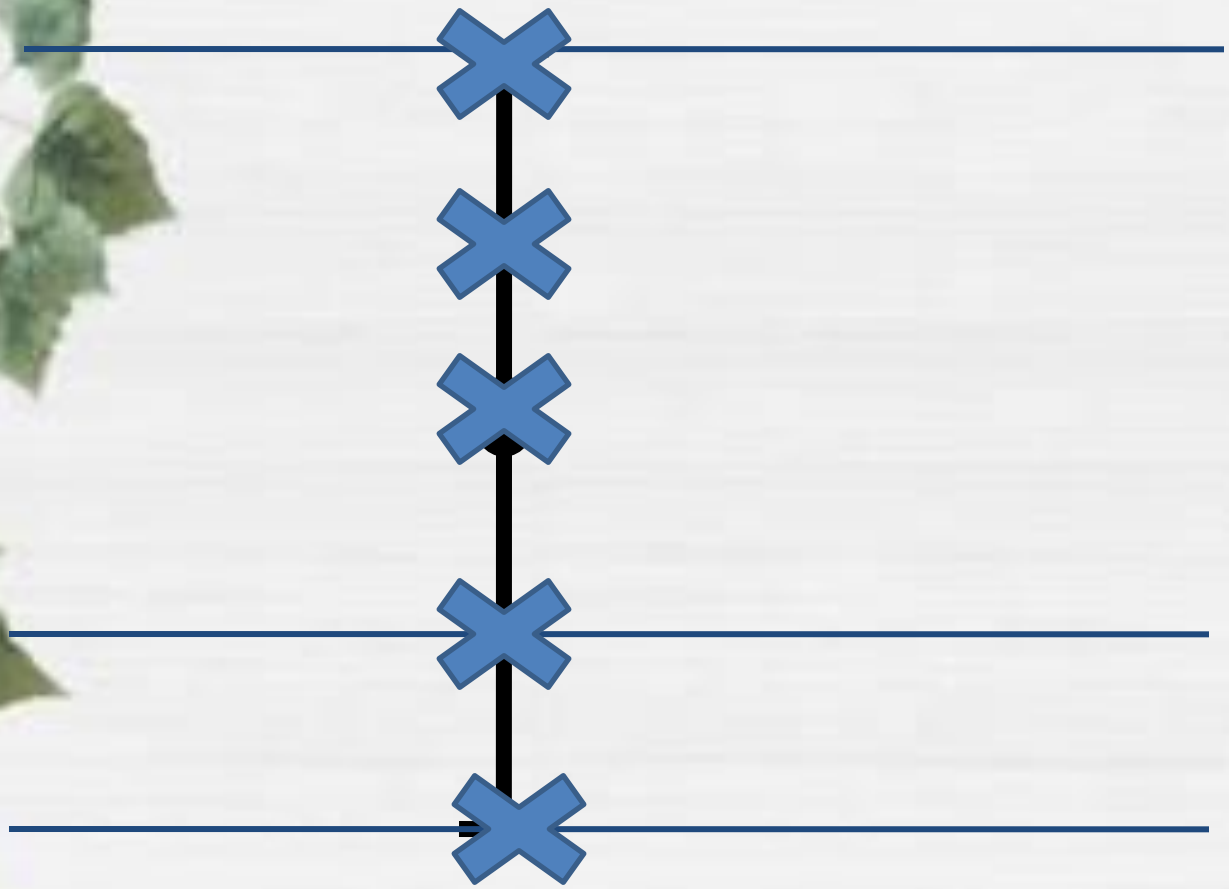