Что узнали. Чему научились.

http://linda6035.ucoz.ru/

	Количество шариков в одной пачке	Количество пачек	Общее количество шариков	
Синие шарики	**60 шт.**	**3**	**?**	**320 шт.**
Красные шарики	**70 шт.**	**?**	**?**	

1) 60*3 = 180 (ш.) – синих шариков

2) 320 – 180 = 140 (ш.) – красных шариков

3) 140 : 70 = 2 (п.)

http://linda6035.ucoz.ru/

1800	**14 000**	**4800**	**1890**	**14 000**	**4200**	**7200**	**1890**	**5400**
П	**О**	**В**	**Т**	**О**	**Р**	**Я**	**Т**	**Ь**

1) 4 • 9 • 25 • 2 (П)

2) 14-25-10-4(О)

3) 8-15-10-4 (В)

4) 18 • 7 • 5 • 3 (Т)

5) 25 • 6 • 7 •4 (Р)

6) 16 • 9 • 5 • 10 (Я)

7) 45 • 6 • 2 • 10 (Ь)

http://linda6035.uccz.ru/